ИЗМЕРЕНИЕ ПЛОЩАДИ

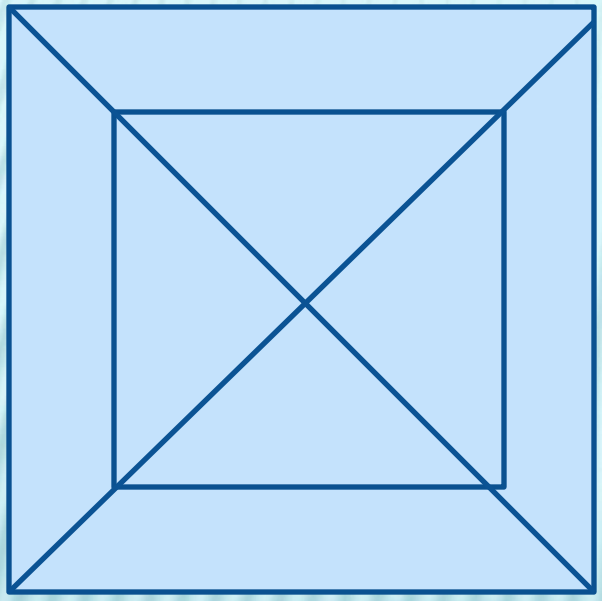

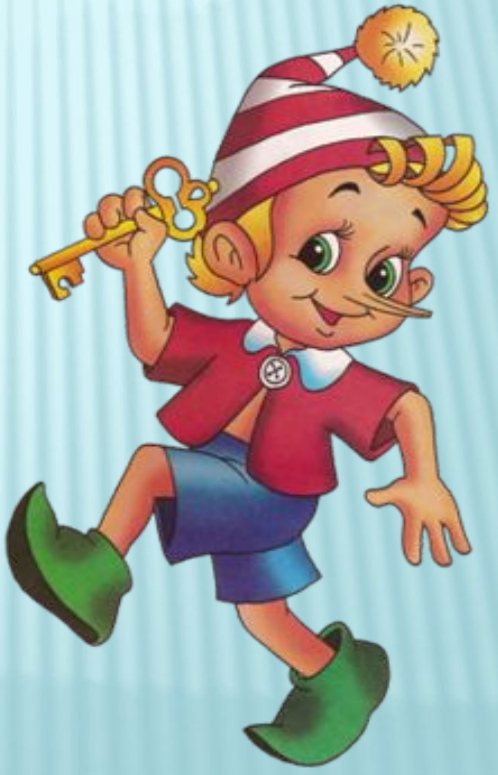

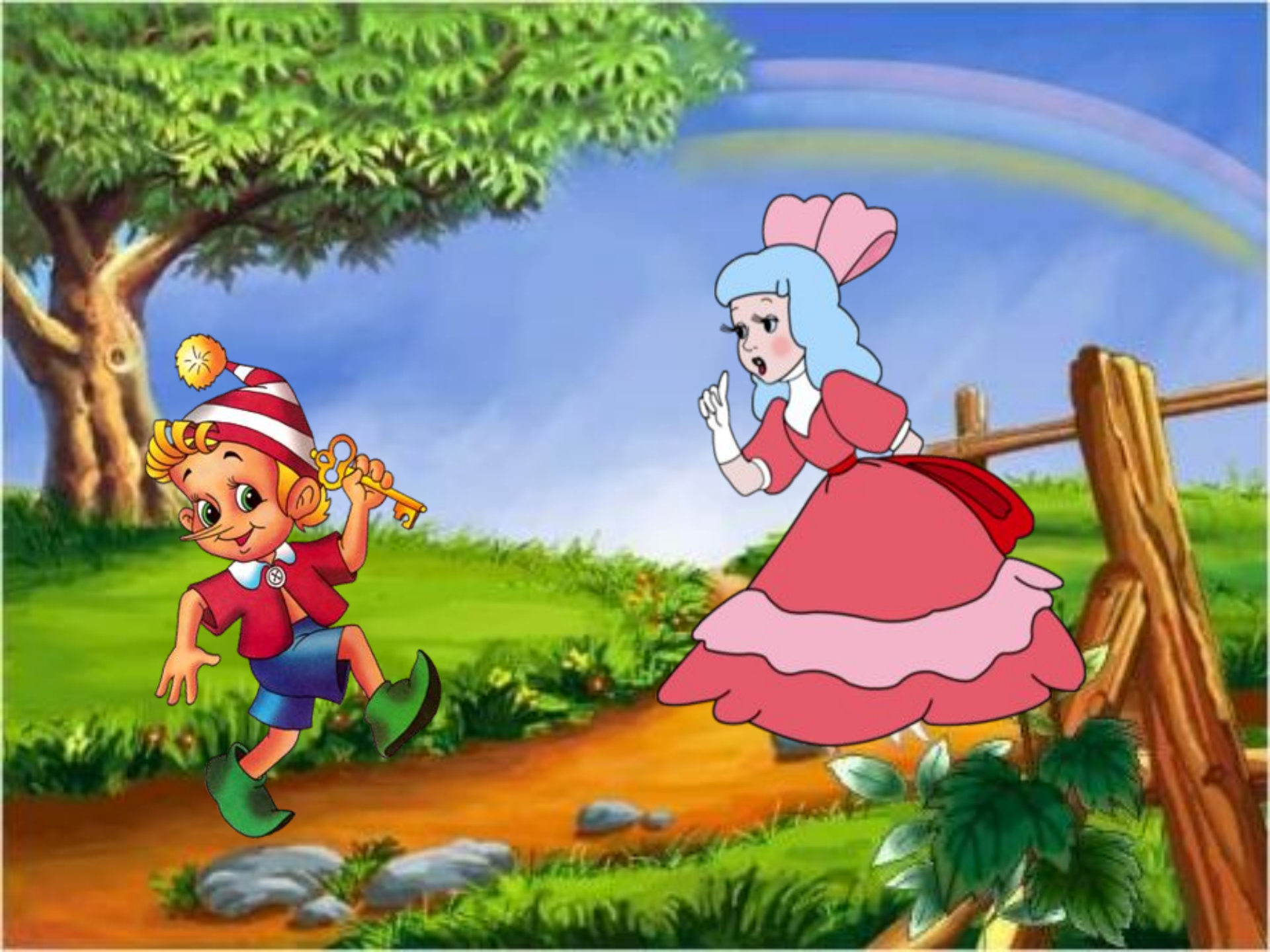

Какая из клякс занимает больше места на листе?

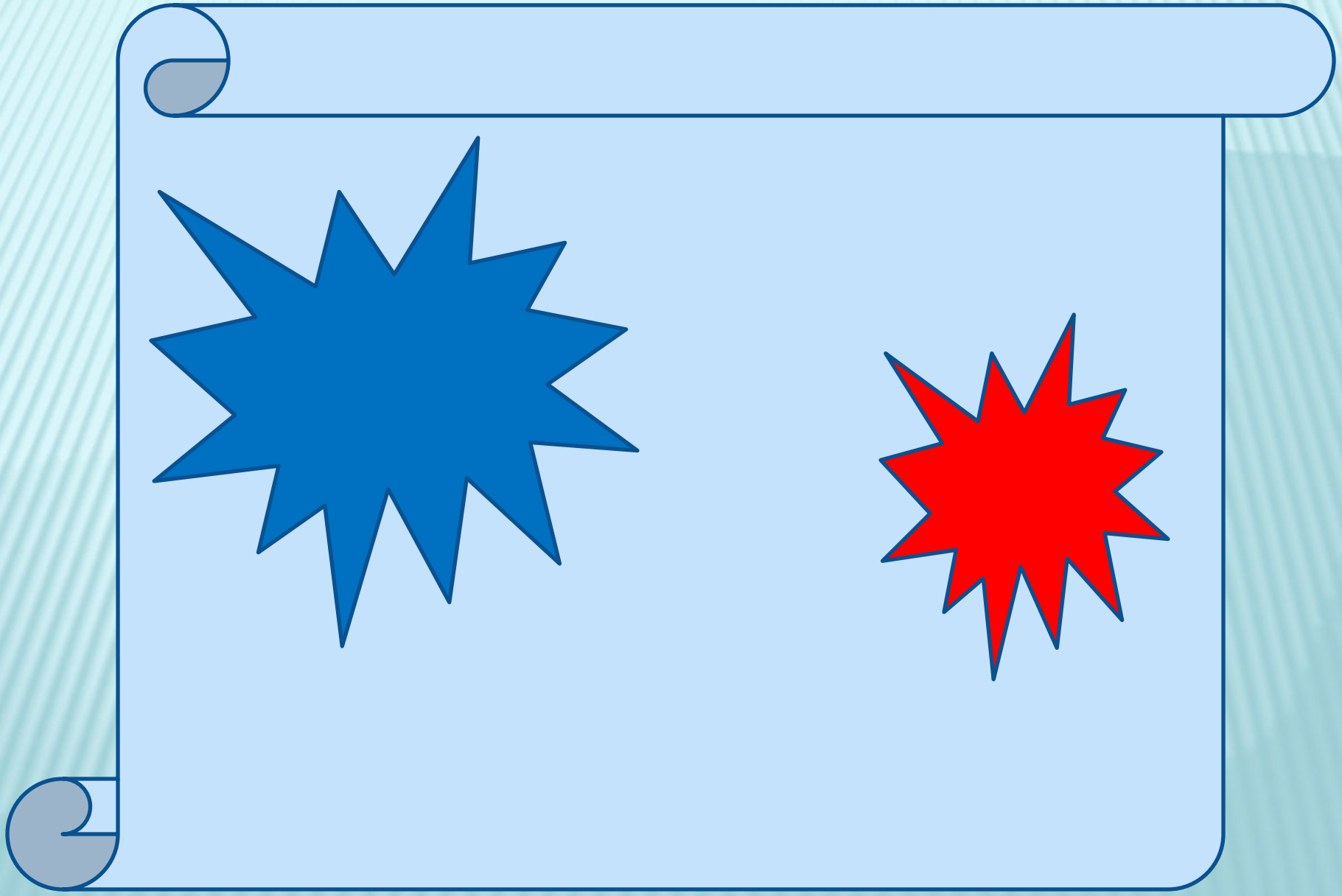

Сосчитай, сколько четырехугольников на конверте.

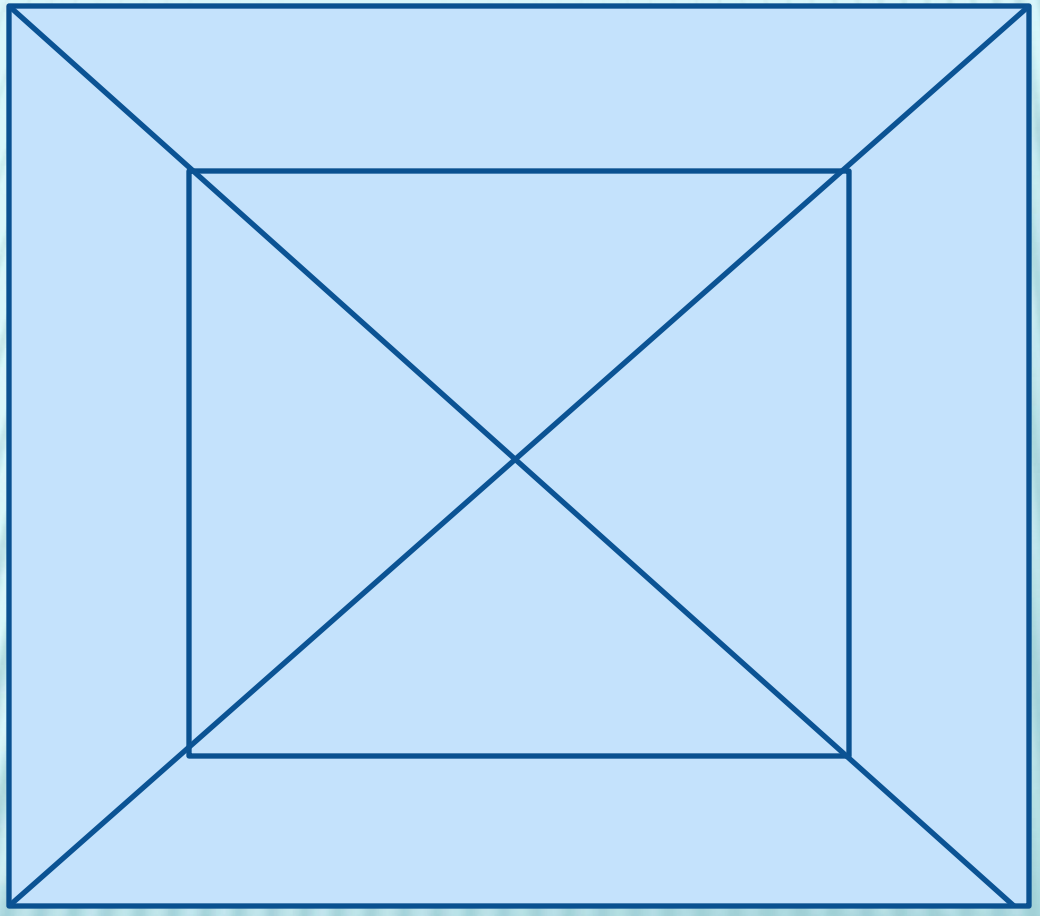

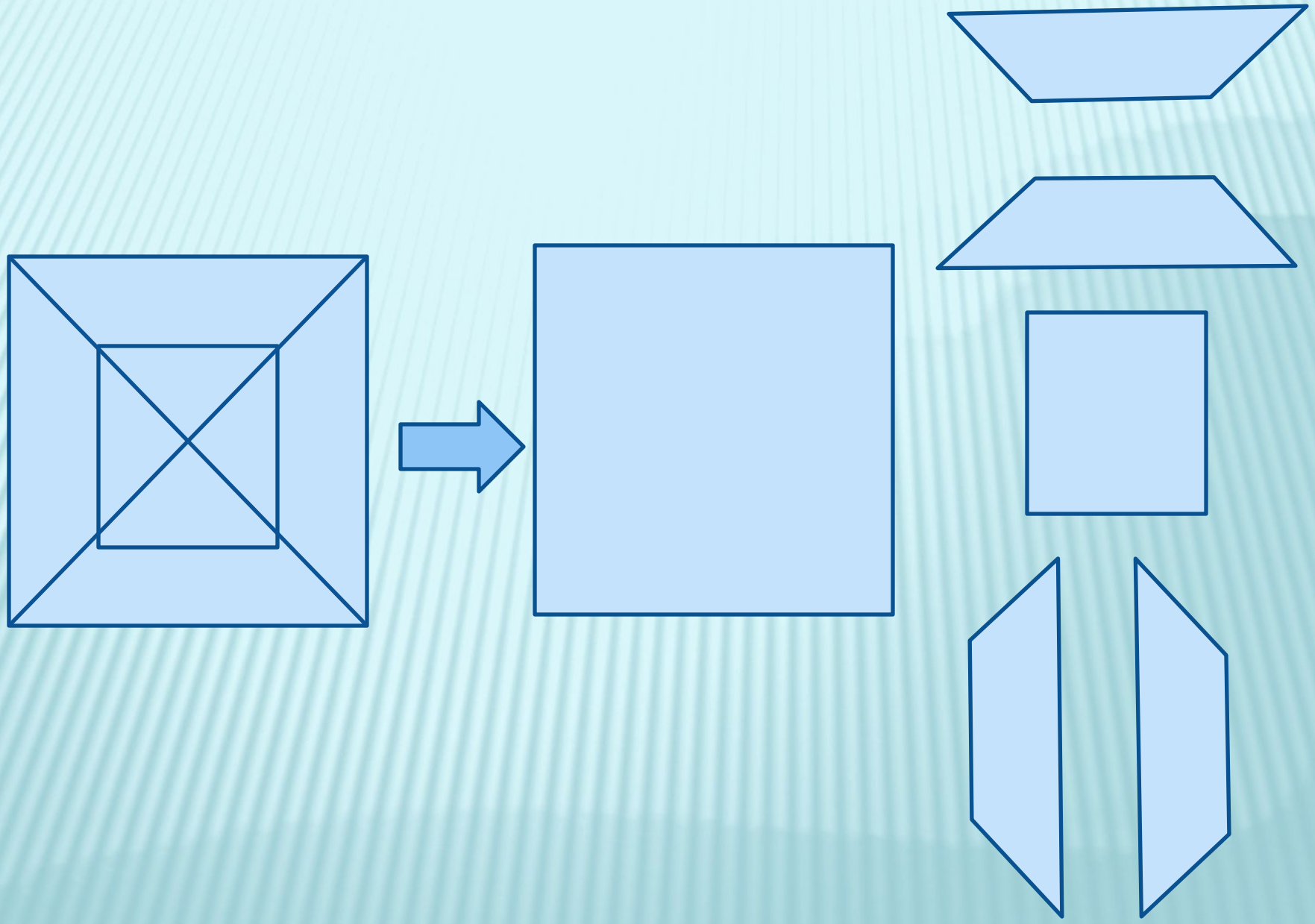

Найди самый большой четырехугольник.

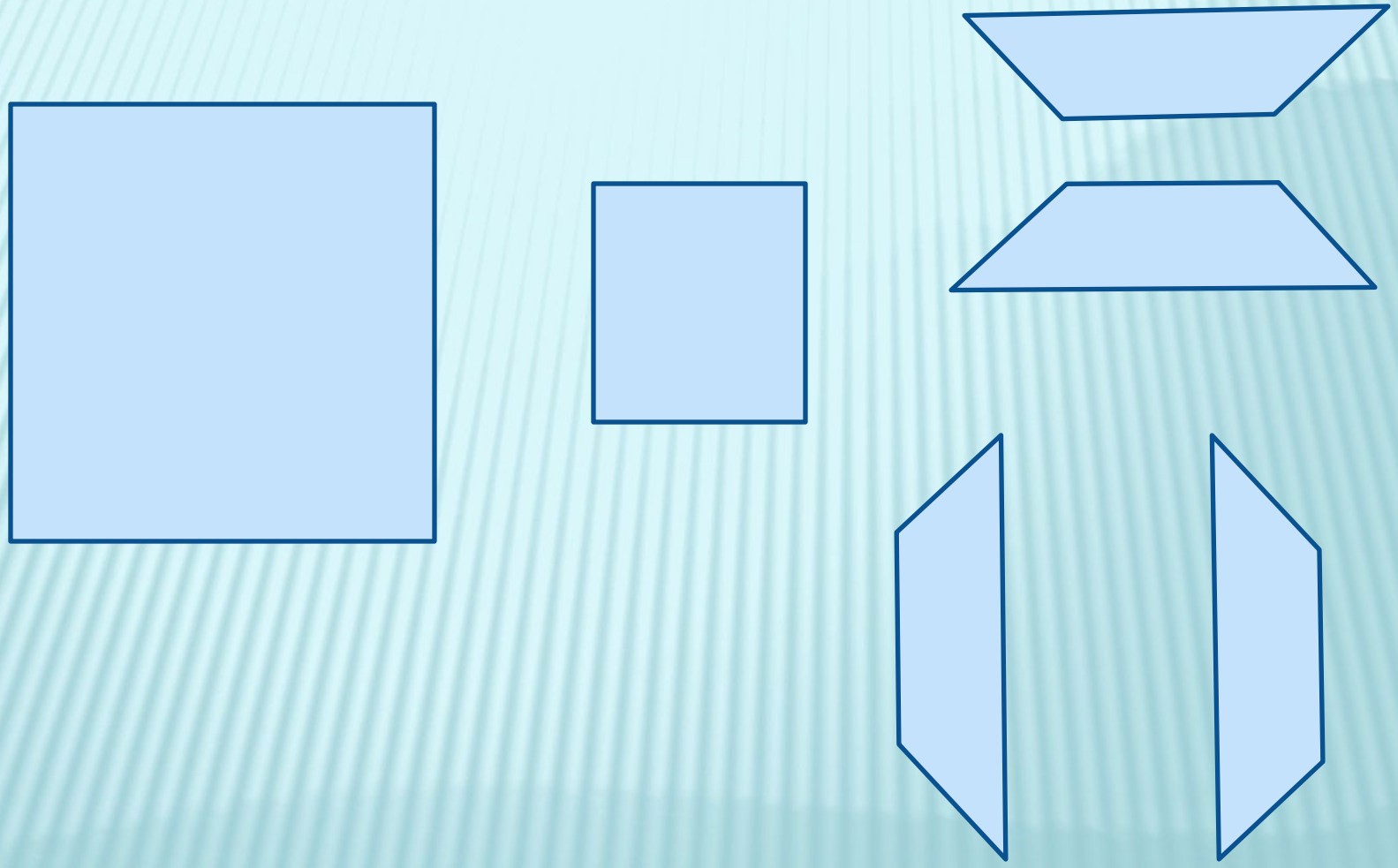

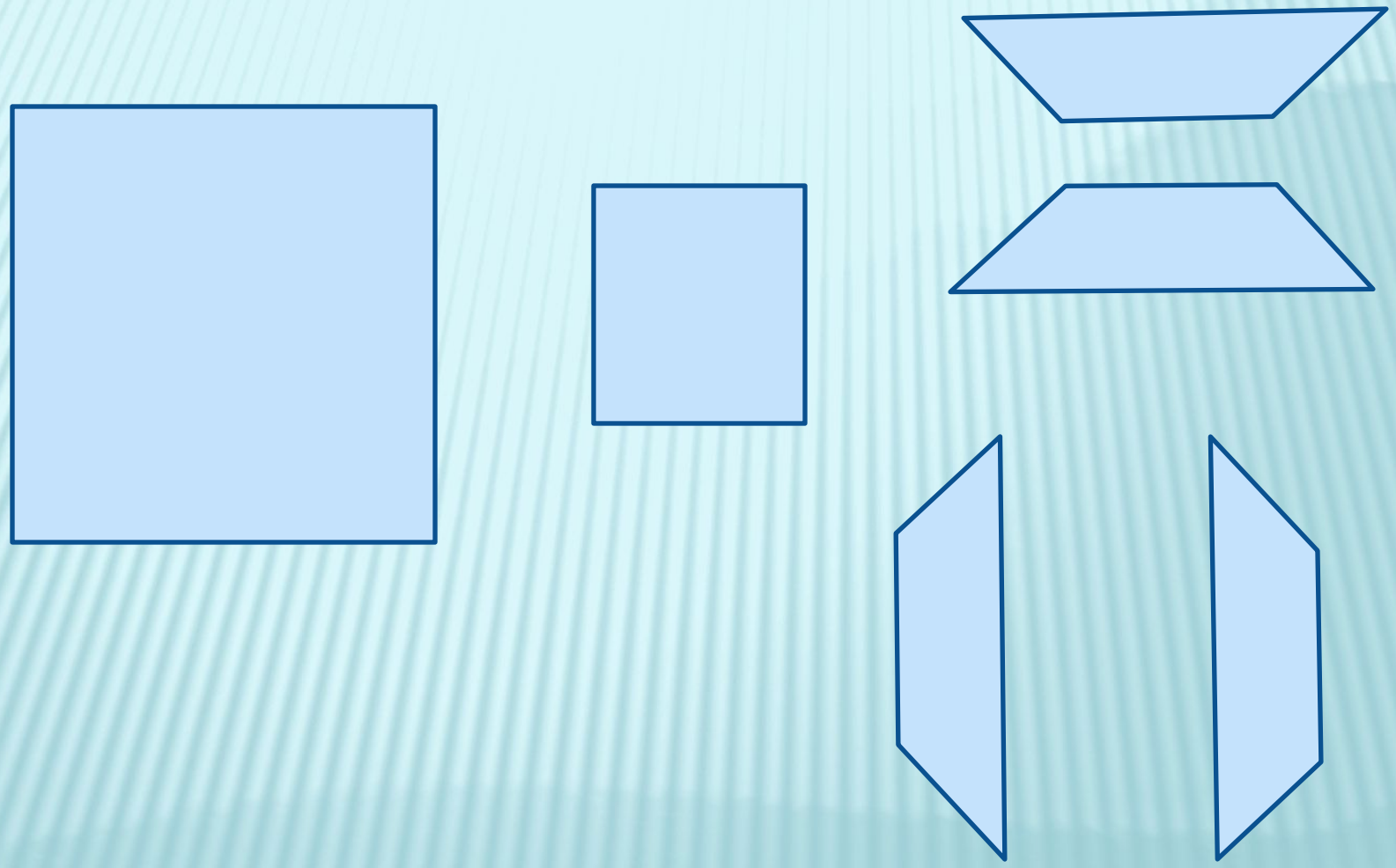

Найди самый маленький четырехугольник

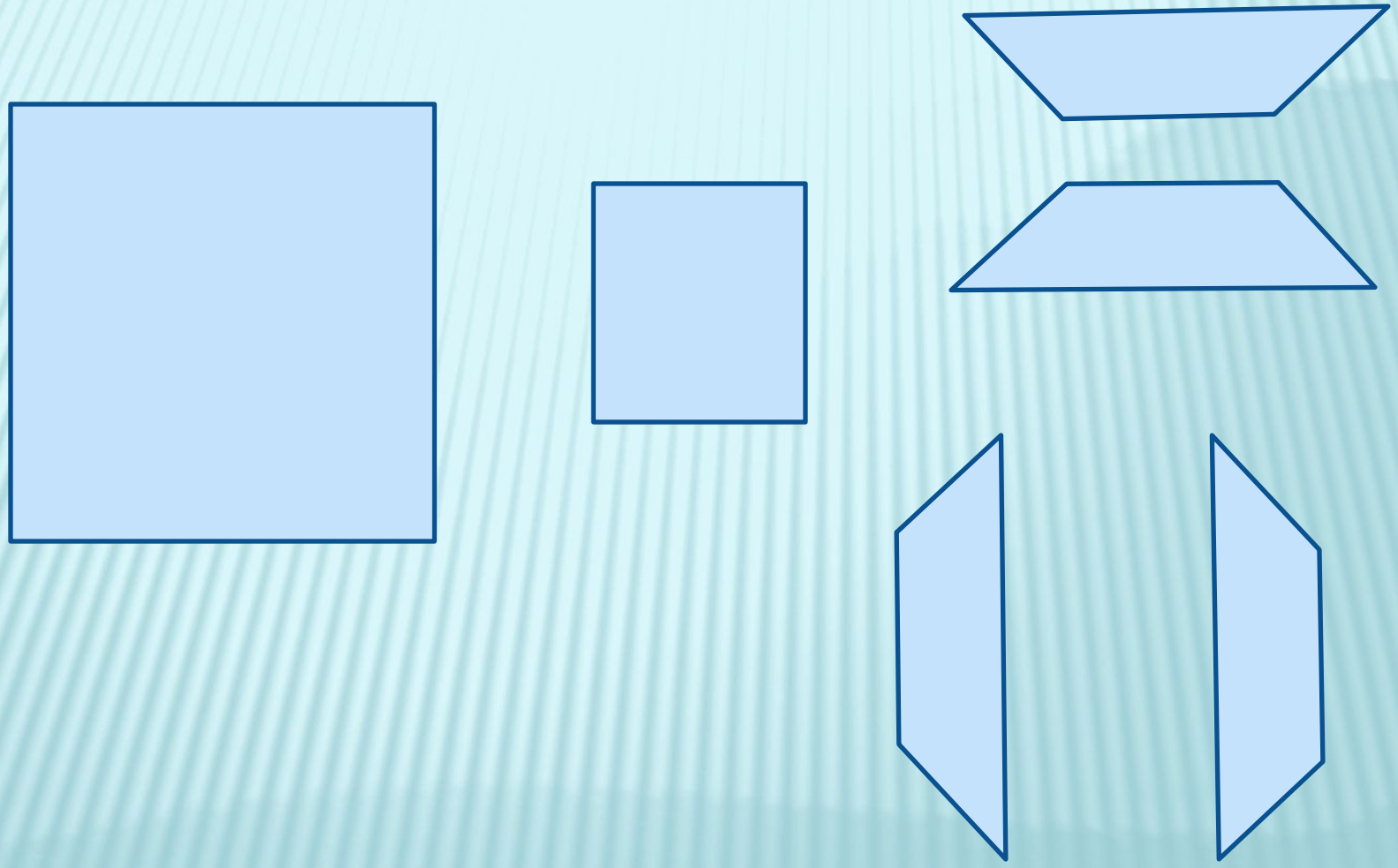

Найди «деталь», меньшую по площади

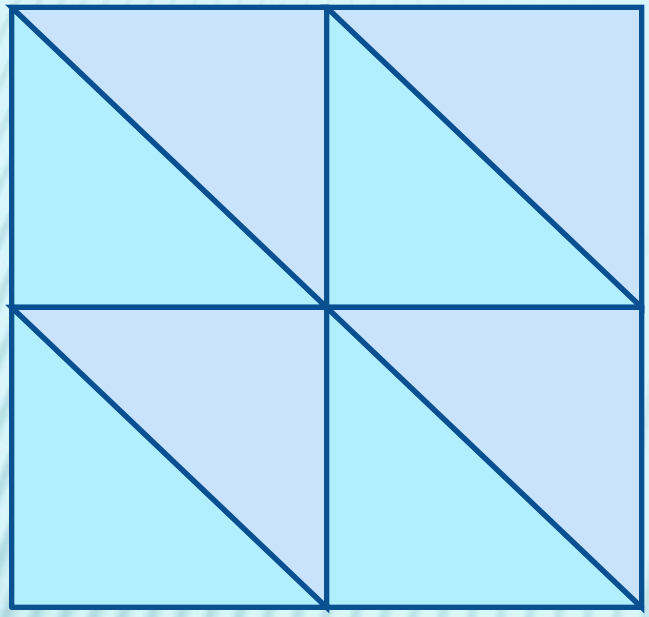

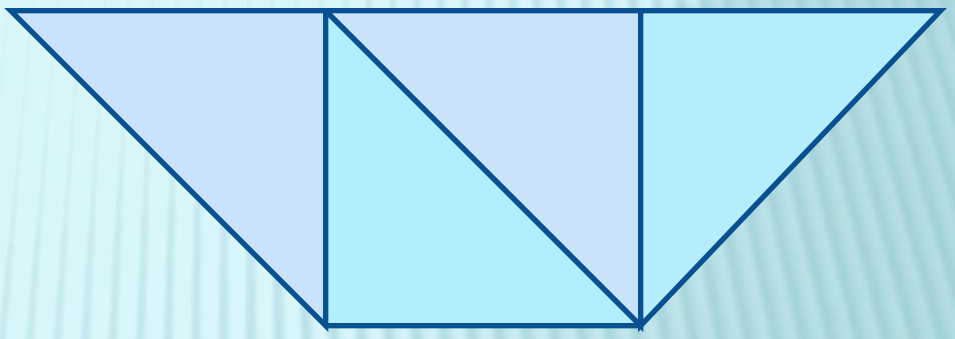

8 > 4

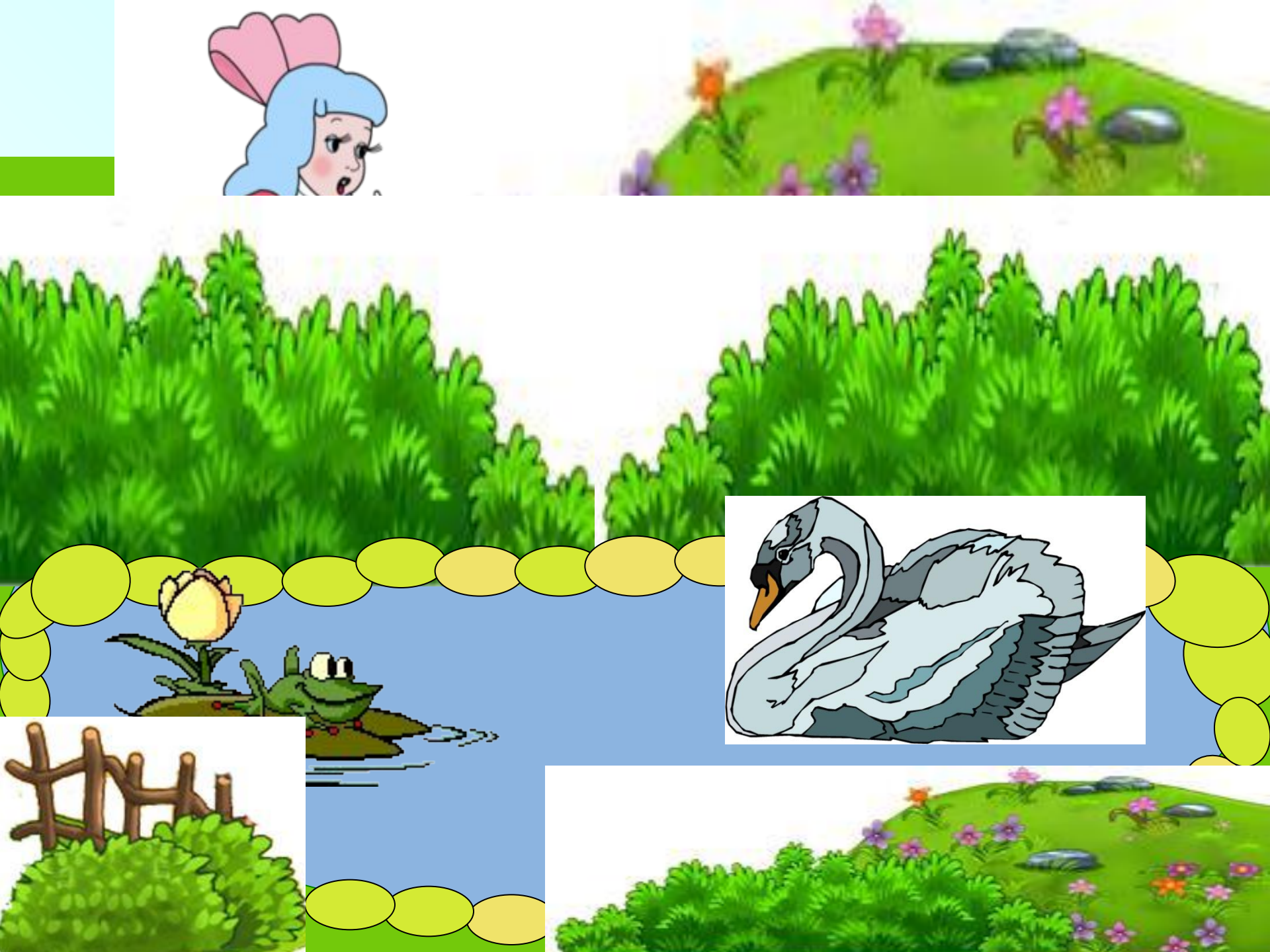

Сравни фигуры по площади

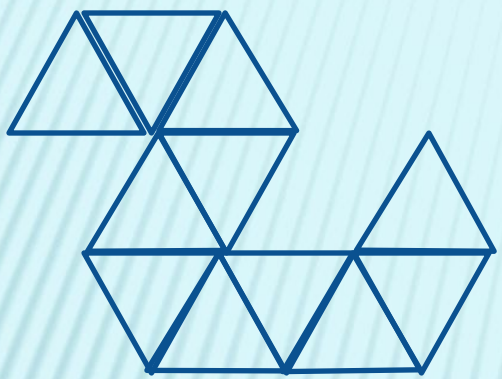

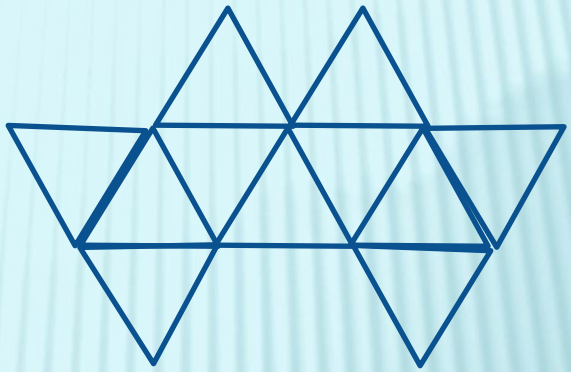

11 = 11

Какой коврик занимает самую большую площадь?

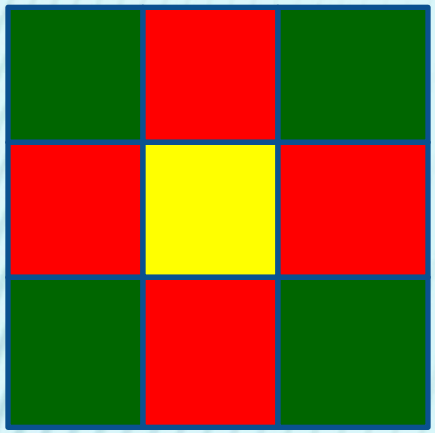

9

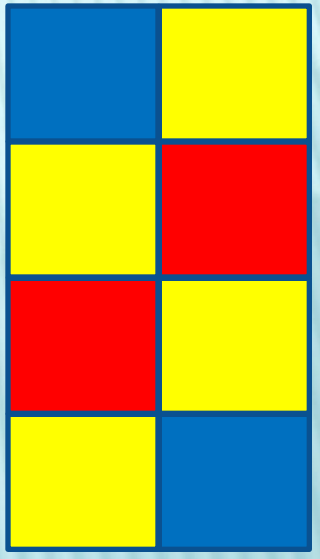

8

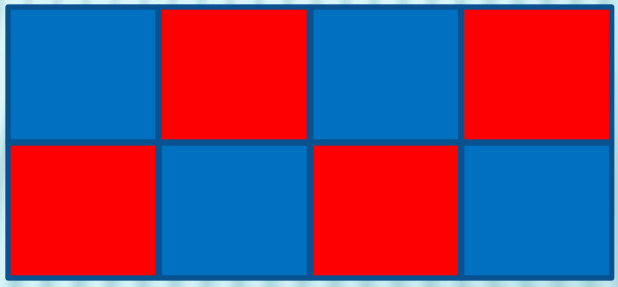

8

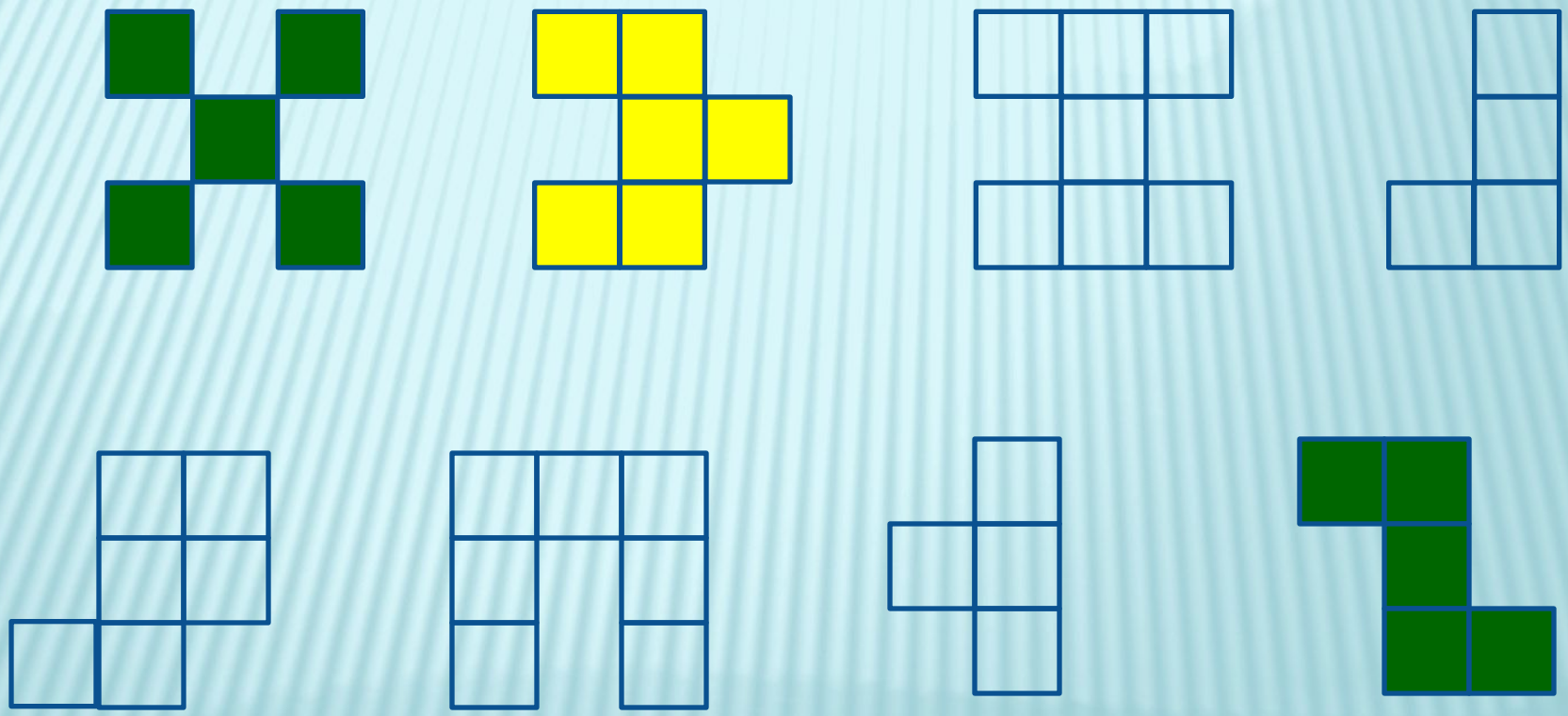

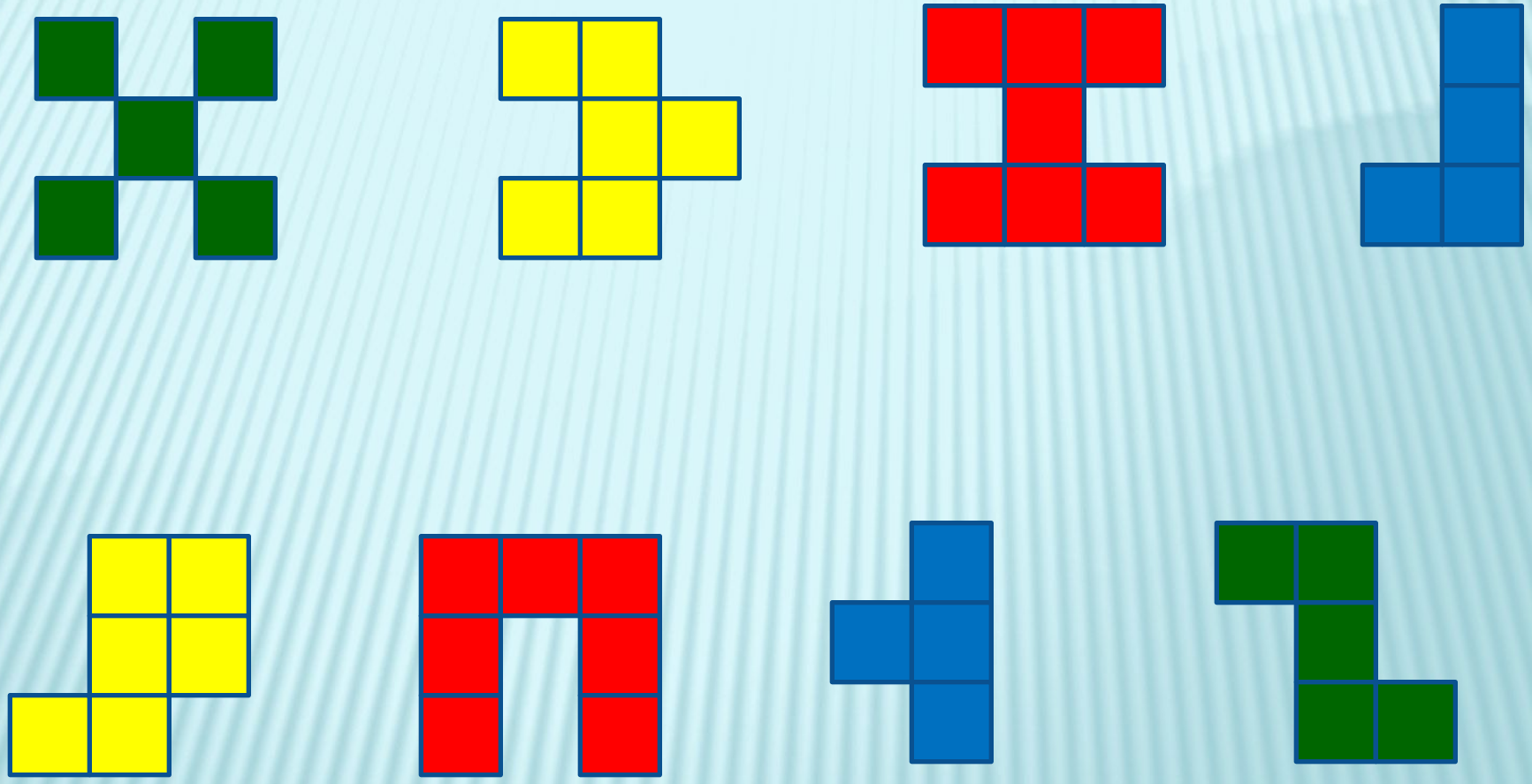

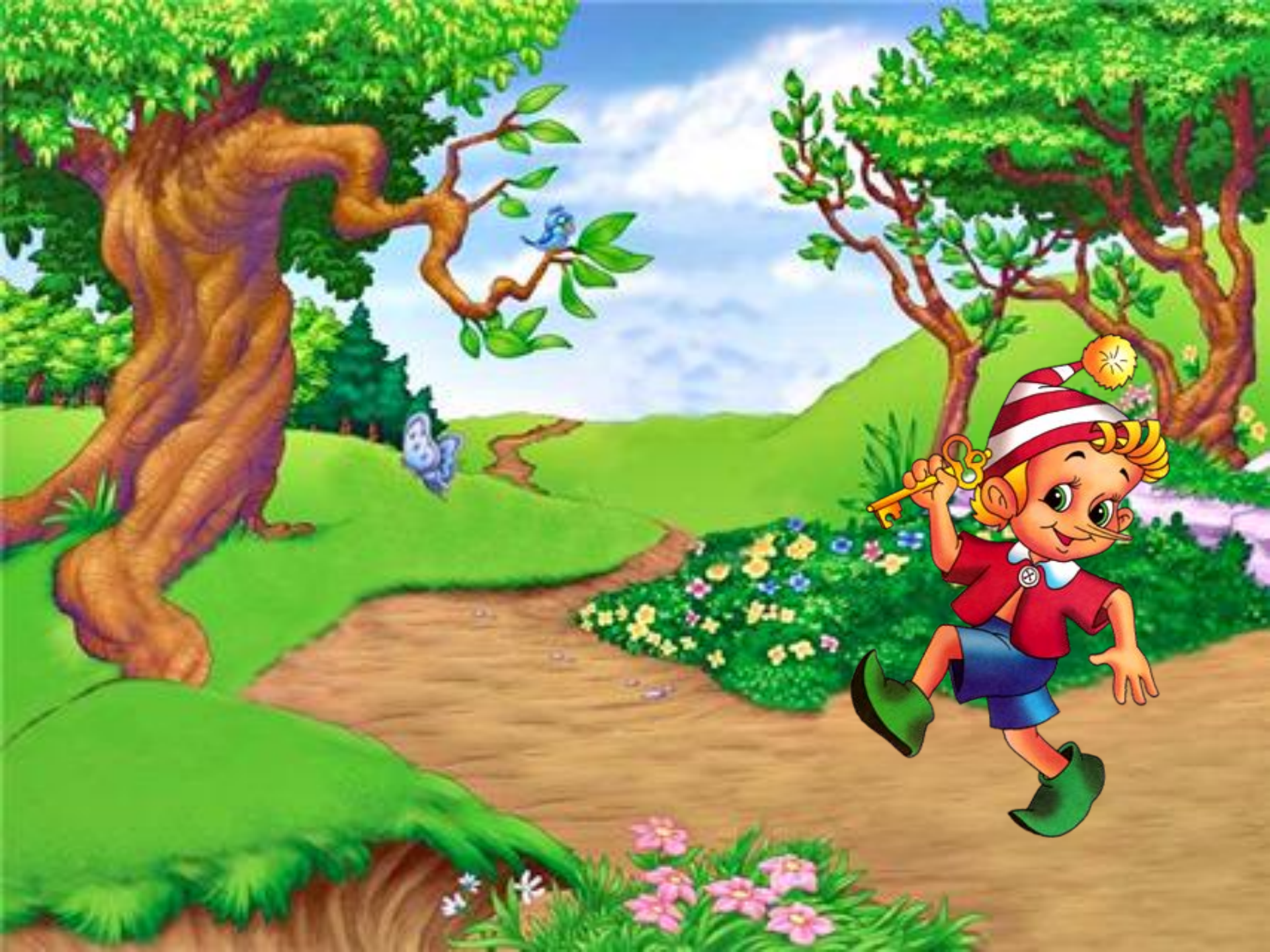

Найди фигуры, равные по площади, и закрась их одинаковым цветом:

6 квадратов – желтым, 4 – синим, 7 - красным

Презентацию подготовили:
Перевалова Татьяна Владимировна,
Фоминых Елена Викторовна
педагоги МДОУ №15
г. Богданович Свердловской области

Использованы материалы:

- Рабочая тетрадь «Раз- ступенька, два – ступенька…» Л.Г. Петерсон, Н.П. Холина;
- http://www.grafamania.net.