Неравенство

Обухова Наталья Александровна
Учитель начальных классов
МБОУ «СОШ №2», г. Верещагино

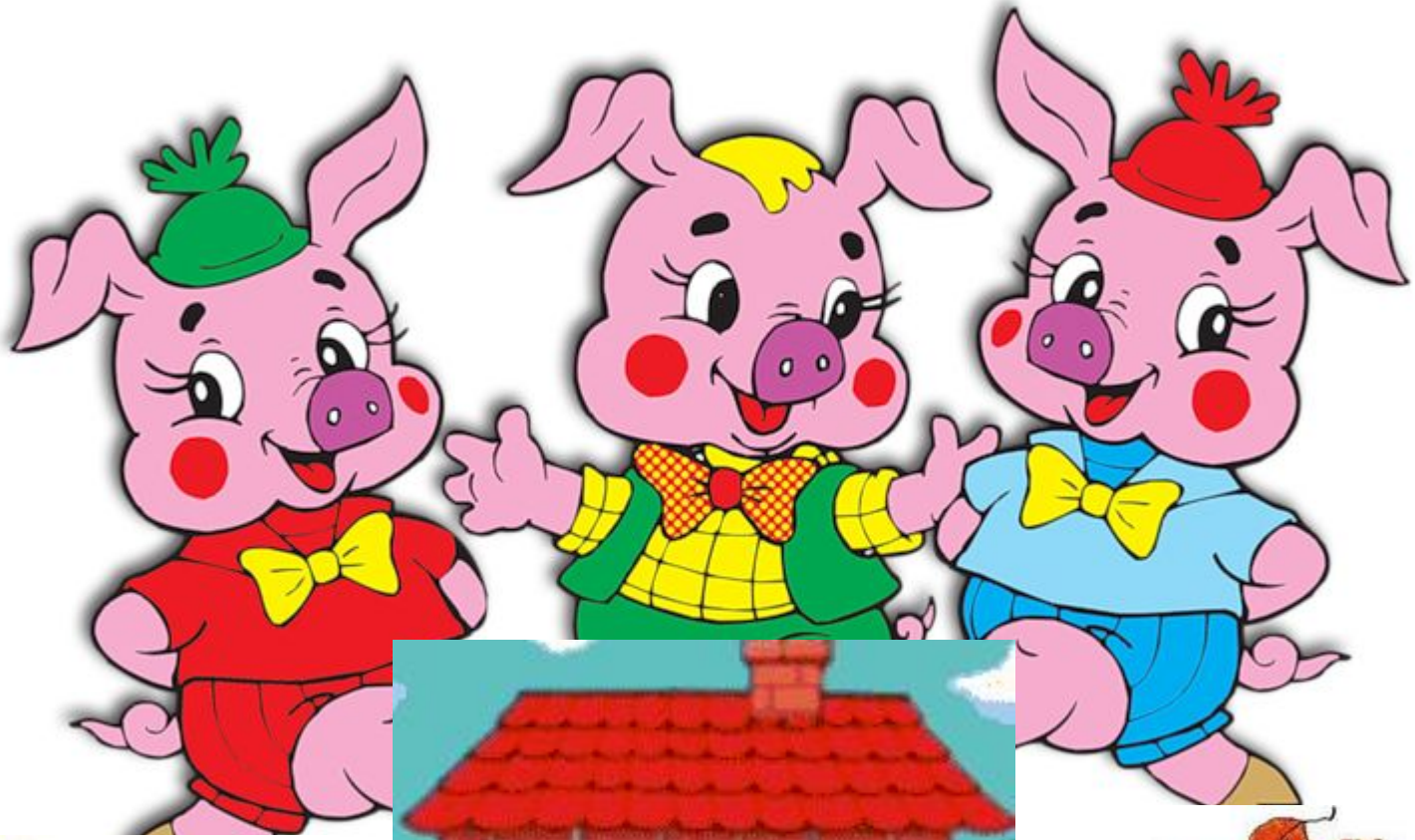

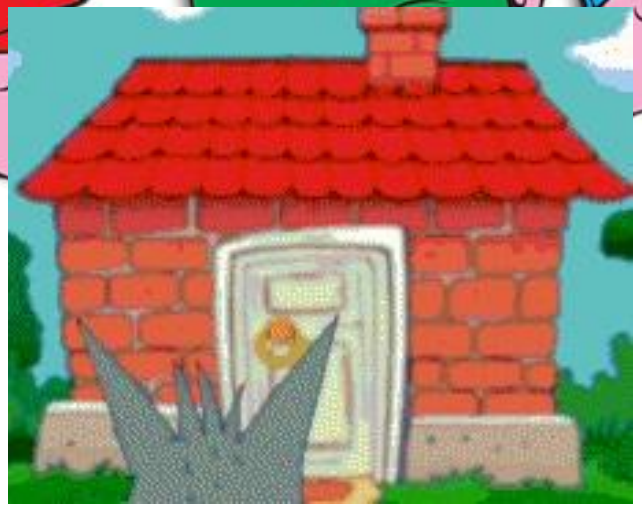

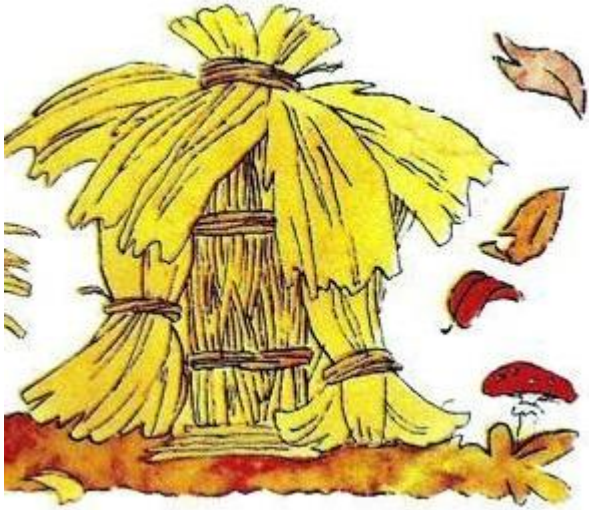

3 = 3

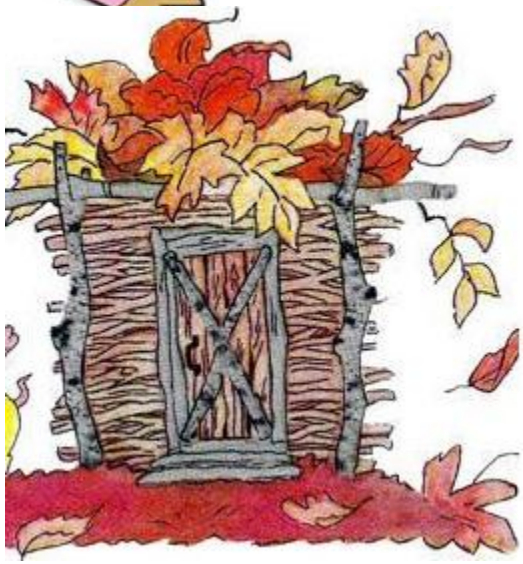

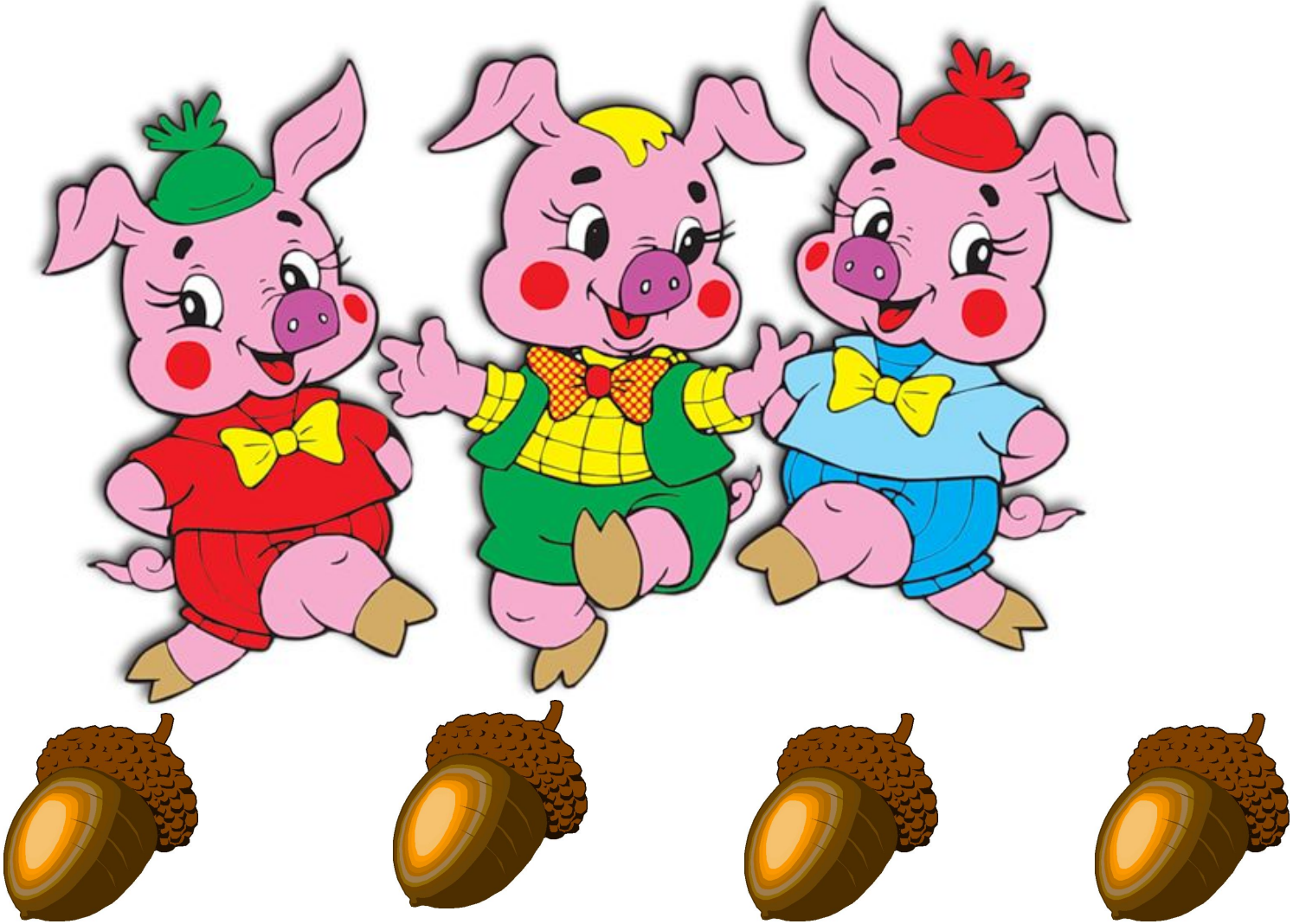

$$3 = 4$$

Цель:

Узнать, какими знаками обозначают неравенства

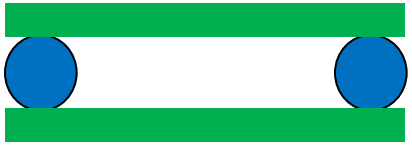

равно

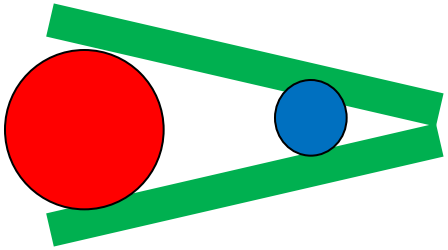

больше

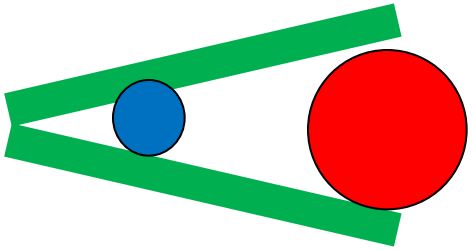

меньше

С. 40

Знак > означает **больше**

Знак < означает **меньше**

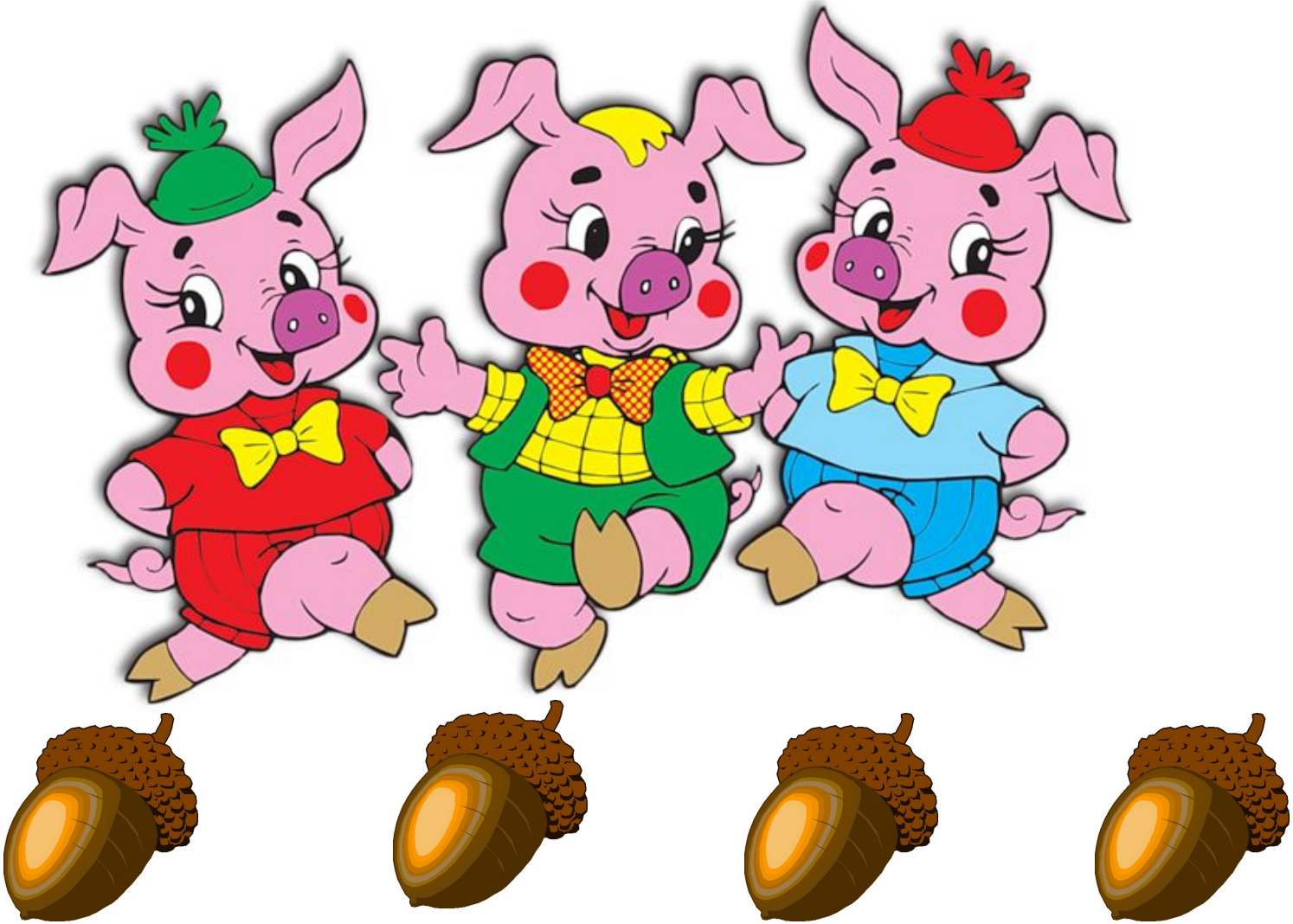

$$3 < 4$$

Цель:

Узнать, какими знаками обозначают неравенства

>	**больше**
<	**меньше**

Я работал активно, у меня всё получилось, урок прошёл удачно.

Сегодня на уроке не все задания были такими уж лёгкими, но я справился, у меня получилось.

Задания на уроке были очень трудными, я не справился. Мне нужна помощь.

Спасибо за урок!!!

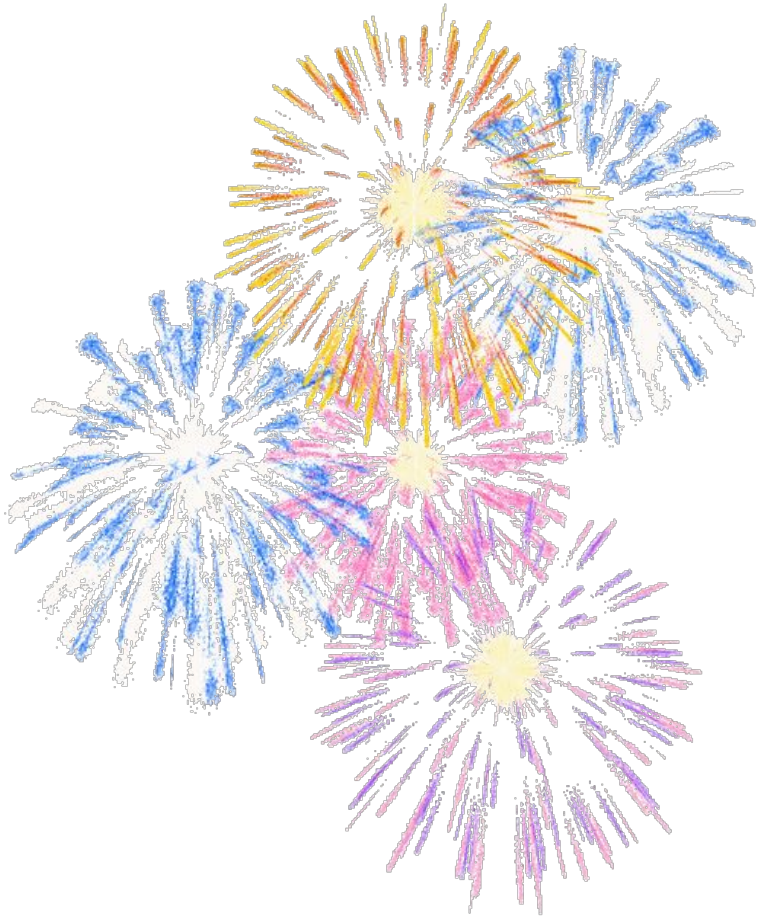

Интернет ресурсы:

1. http://www.proshkolu.ru/user/khmelenok/file/734029/ (три поросенка)

2. http://audiourokidarom.ru/skazki/tri-porosyonka/04-bezhit-k-domiku-iz-kirpichej.html (домик Наф-нафа)

3. http://www.planetaskazok.ru/smihalkovsth/triporosenkamihalkov (домики Ниф-нифа и Нуф-нуфа)