Сорокина Т.Т.
учитель начальных классов
МОУ ИРМО «Кудинская СОШ»

Кругосветное путешествие

ок математики во 2 «б» классе.

Закрепление по теме «Письменные приёмы вычислений в пределах 100»

Ребята, мне нужна ваша помощь. Я прочитал одну сказку, но ничего не понял, помогите разобраться.

Робинзон Крузо

ДАНИЕЛЬ ДЕФО

Разминка для ума!

Сколько у её питомцев лап, крыльев, голов, хвостов?

Какая фигура лишняя?

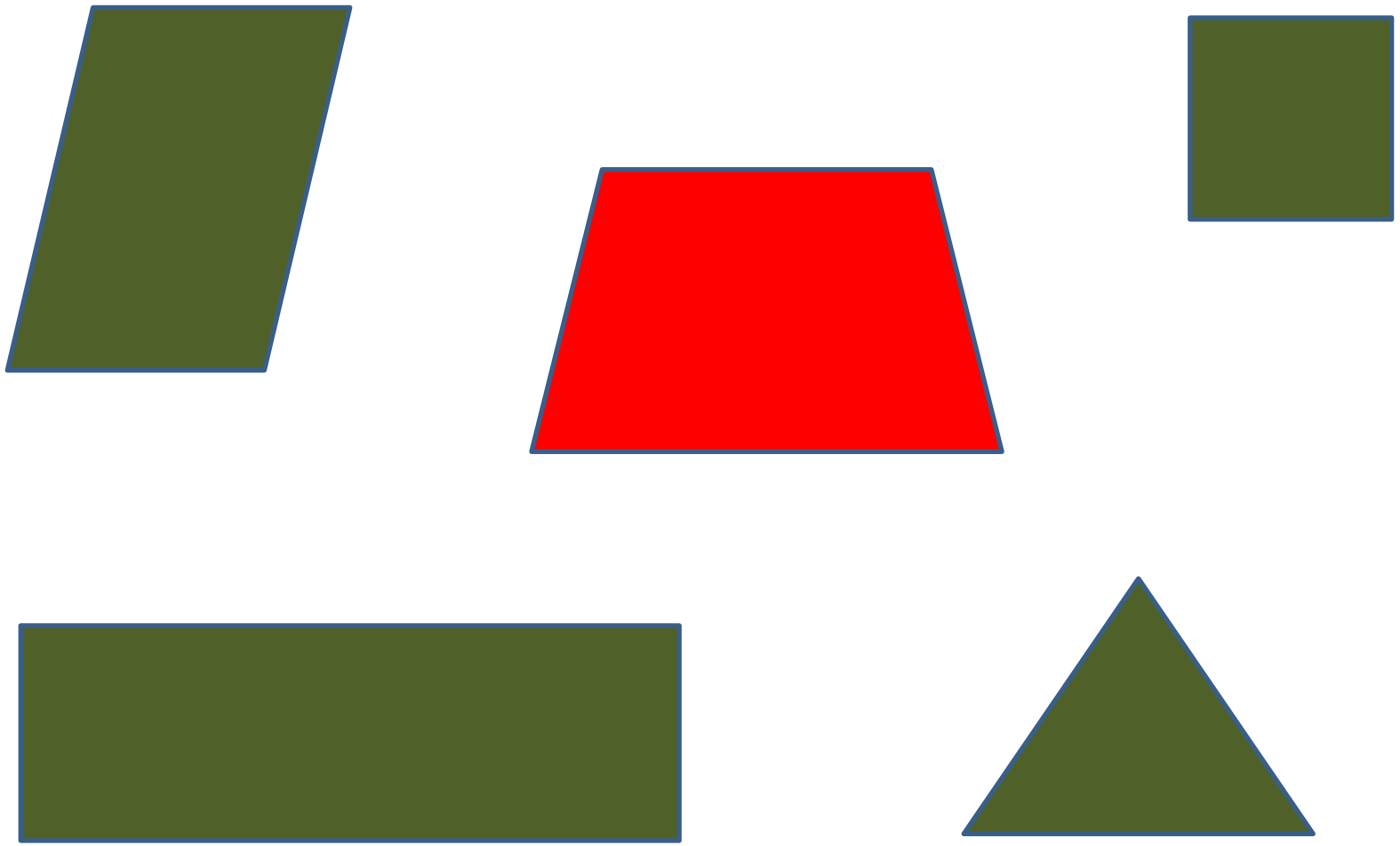

Какая фигура лишняя?

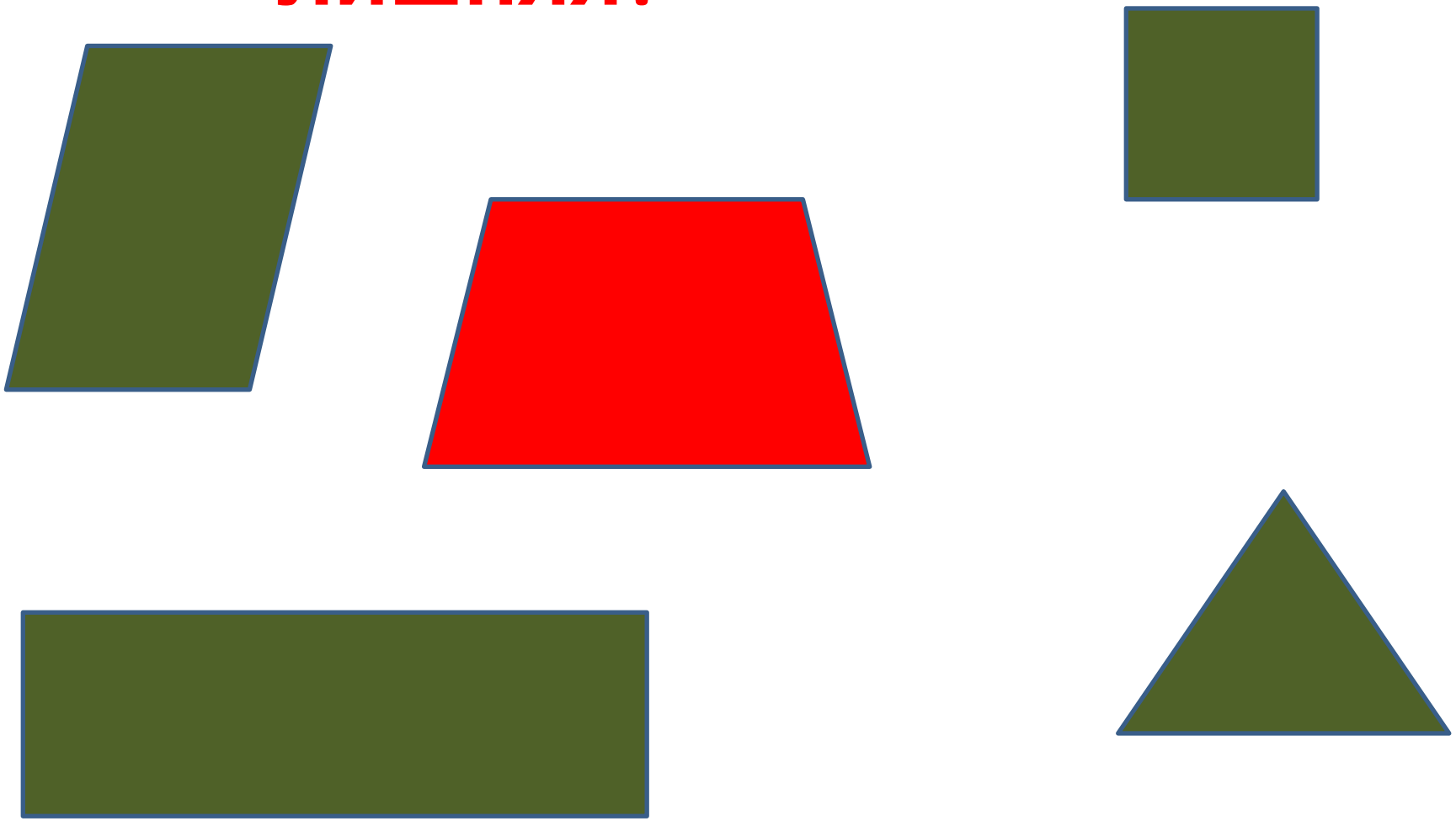

50+5	50+25
46+5	50
84-40	84-4
27+6	35

$50+5 < 50+25$

$46+5 > 50$

$84-40 < 84-4$

$27+6 < 35$

Сапегина С.
П

Потренируем наши глазки!

Все готовы?

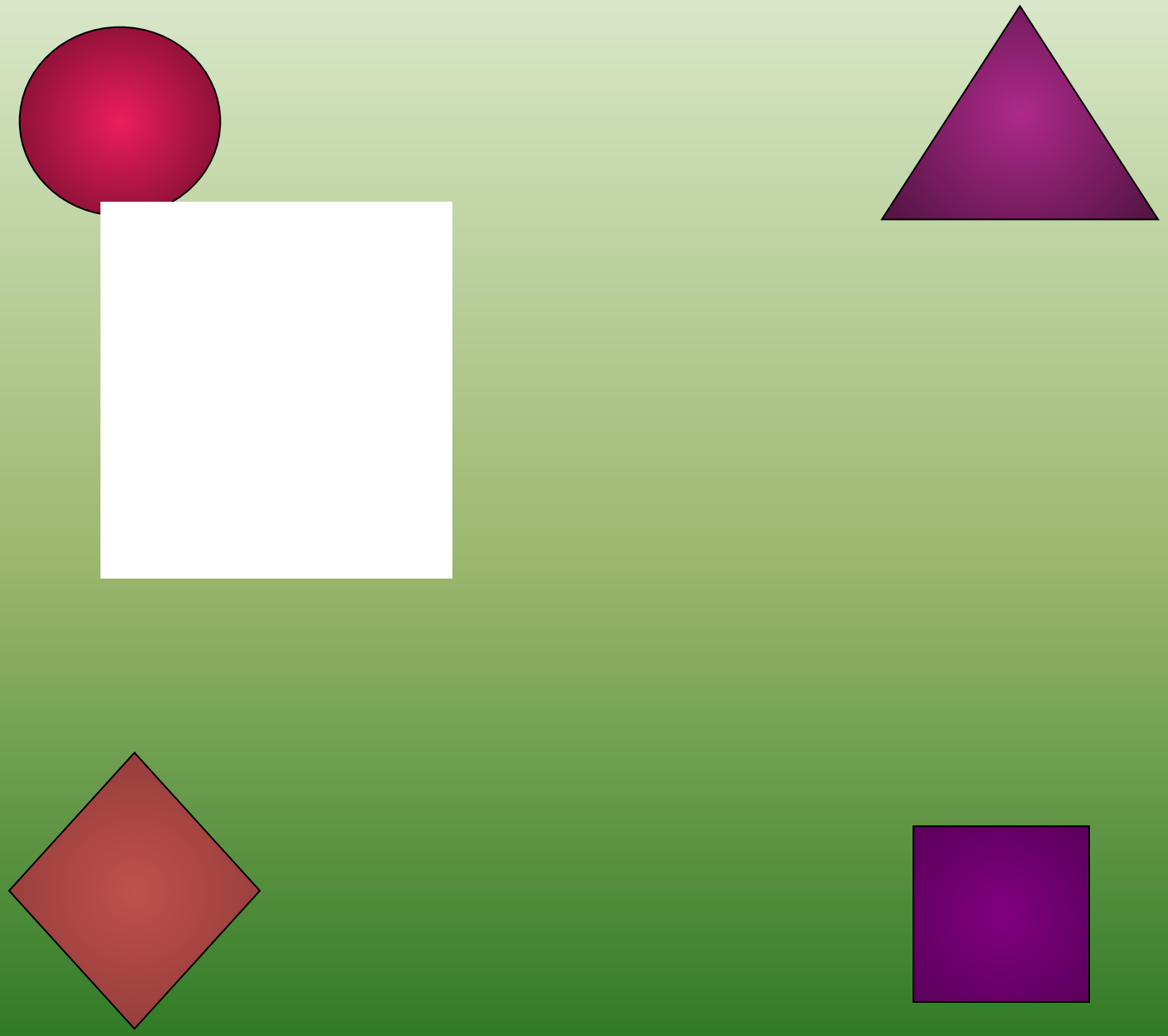

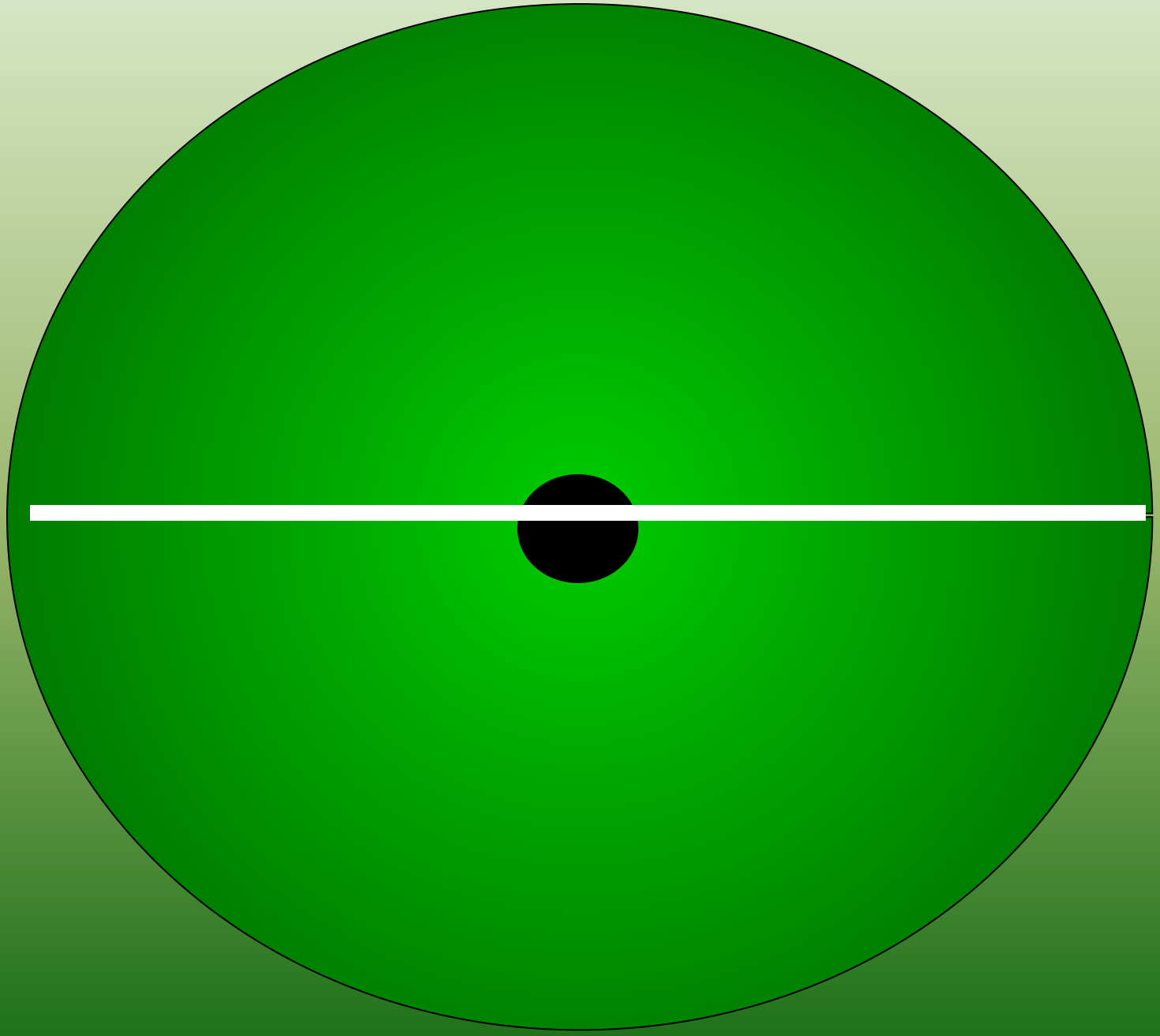

• Геометрический остров попугаев

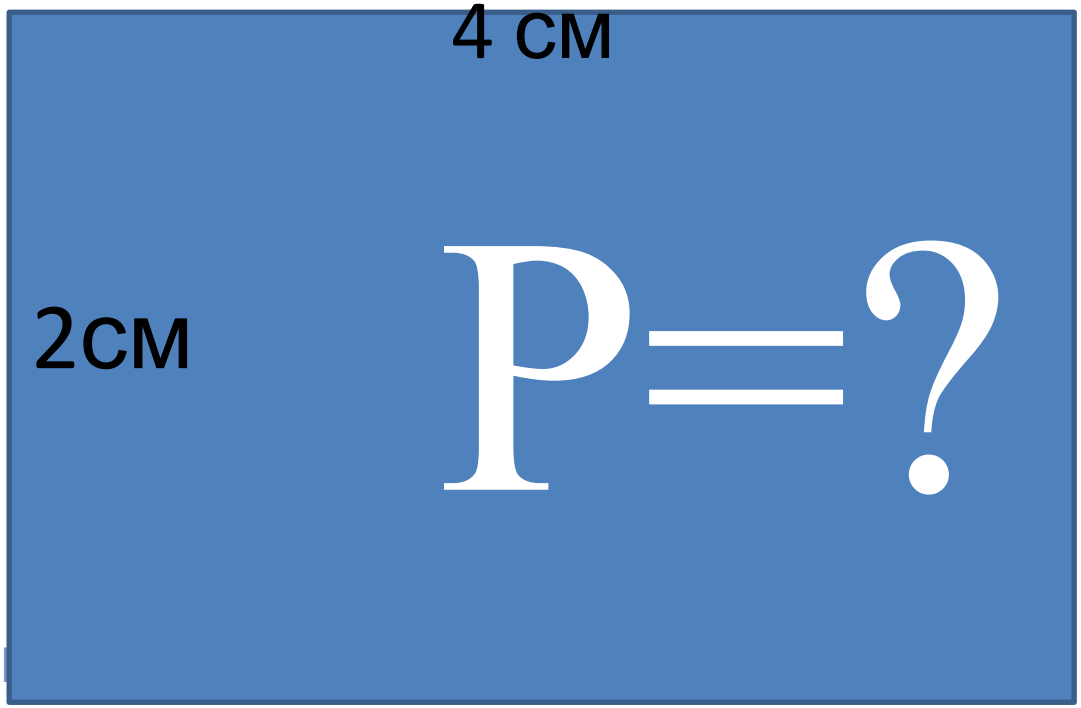

У пристани стояло 58 катеров и лодок. Сначала в море вышло 30 лодок , а потом ещё 20 пассажирских катеров. Сколько катеров и лодок осталось стоять у пристани?

Море примеров

СКАЛА ЛЮБОЗНАТЕЛЬНЫХ

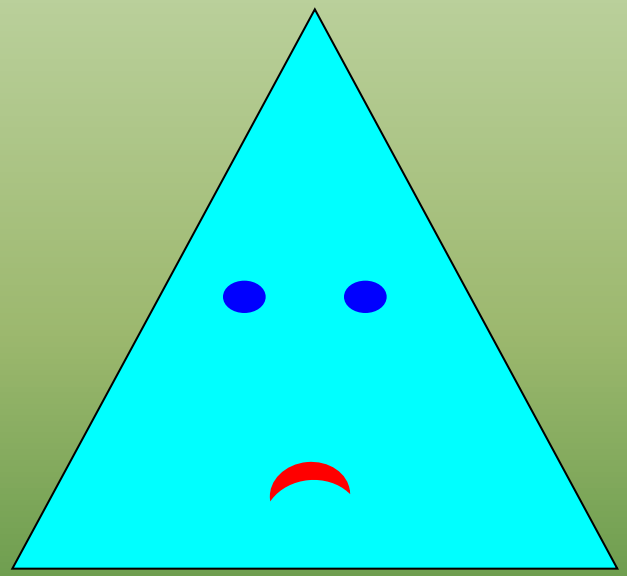

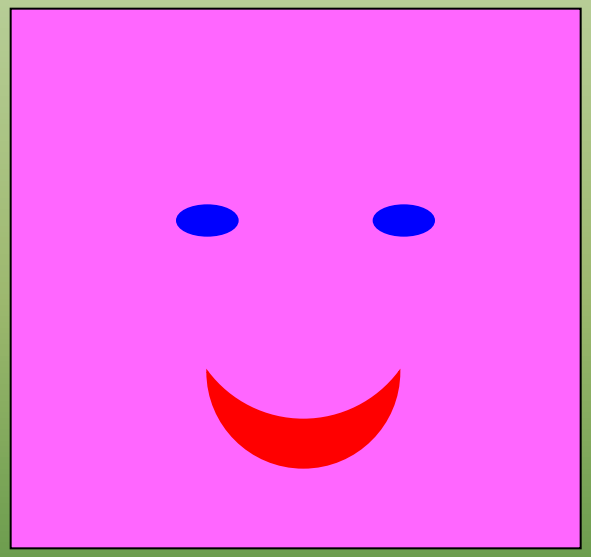

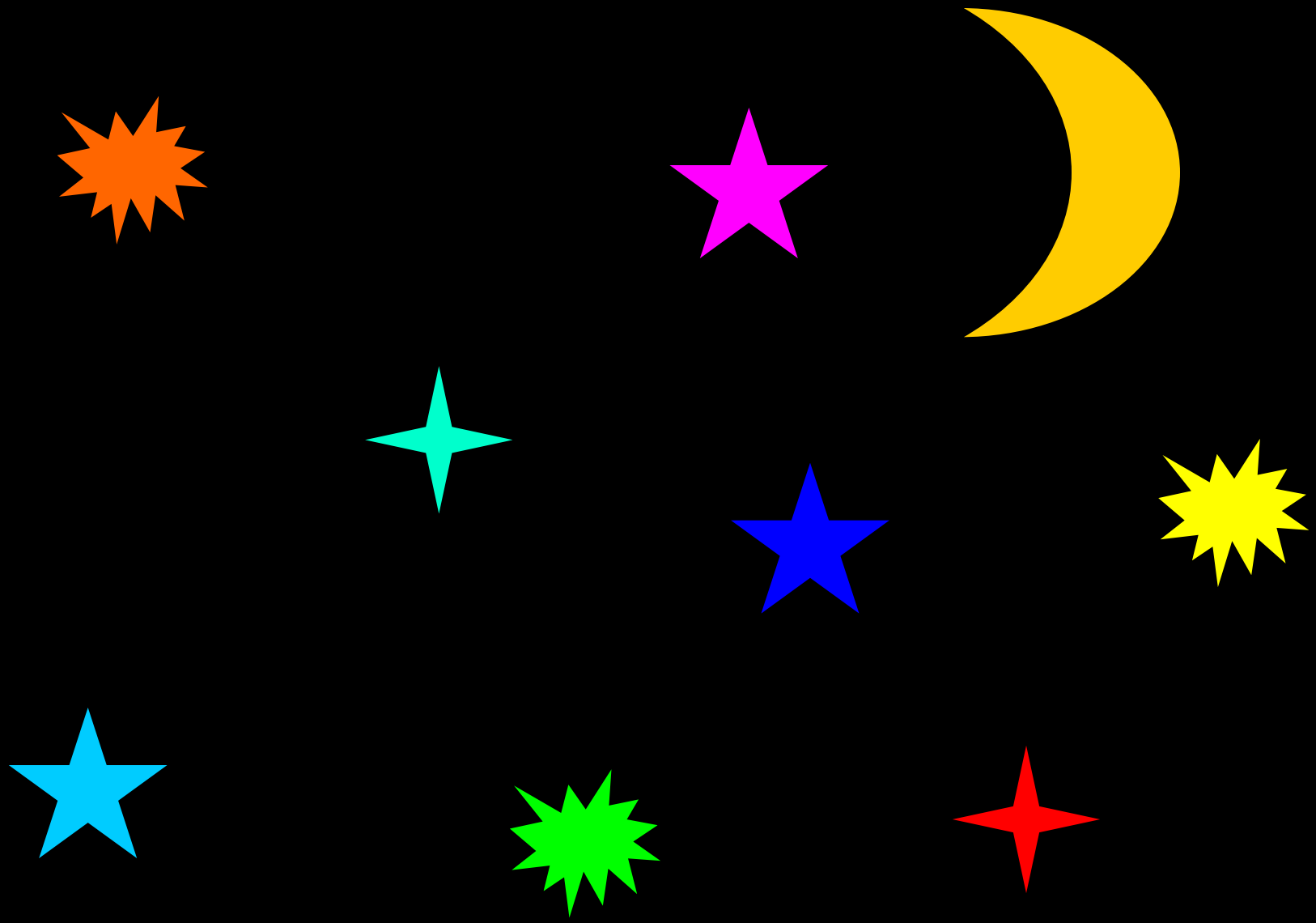

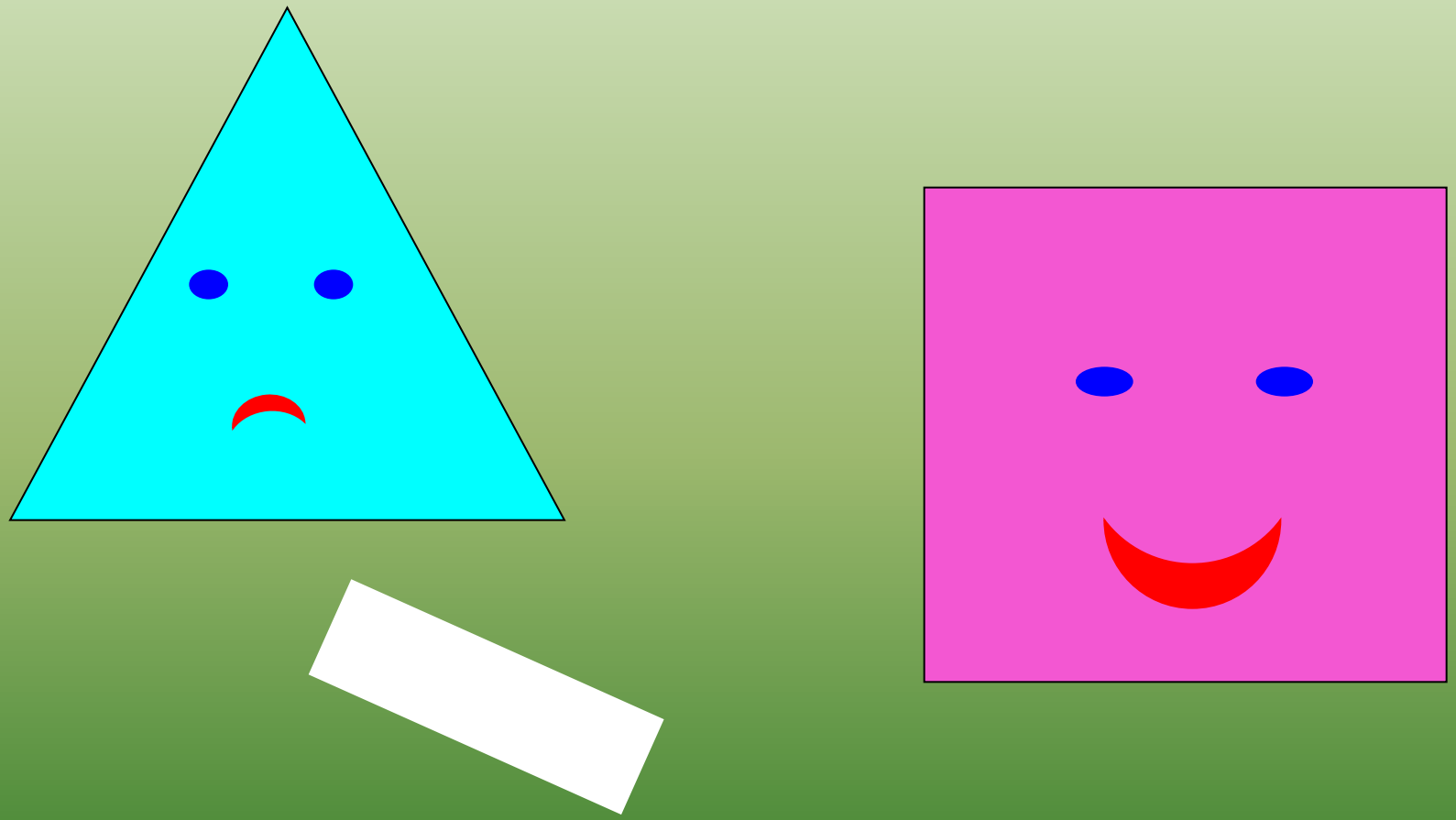

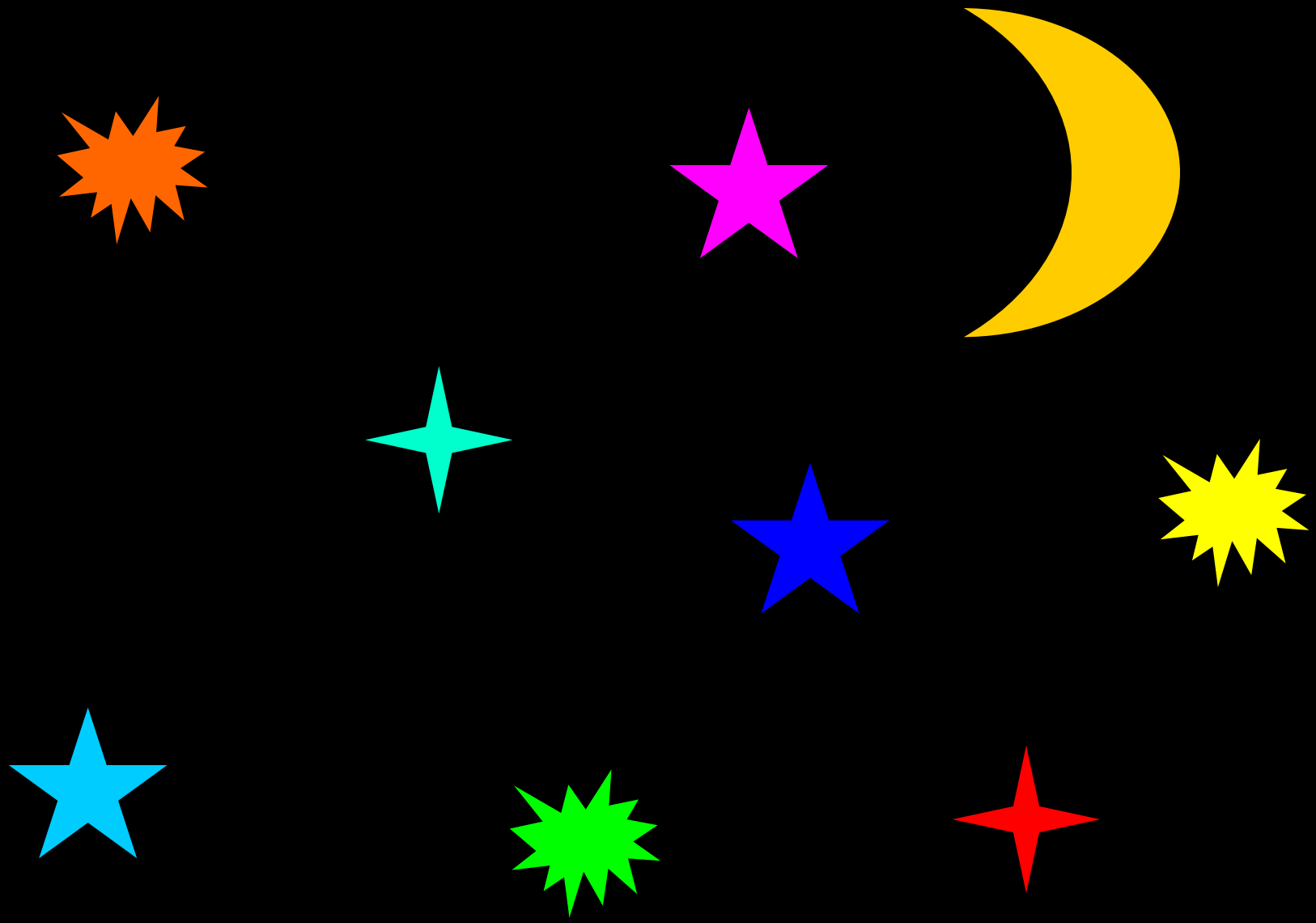

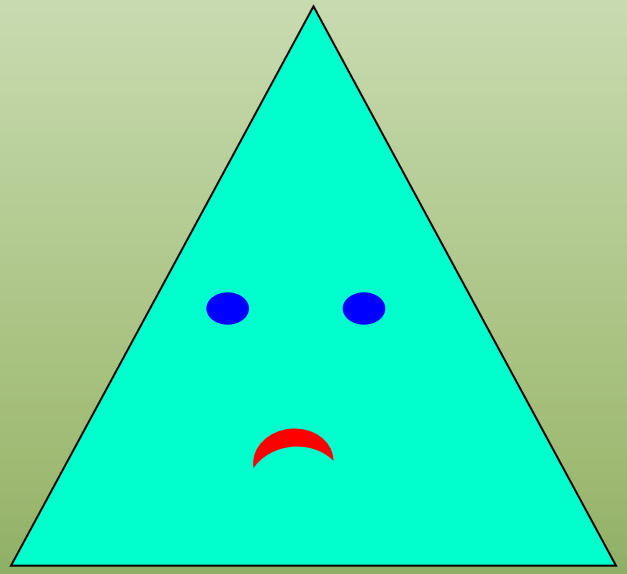

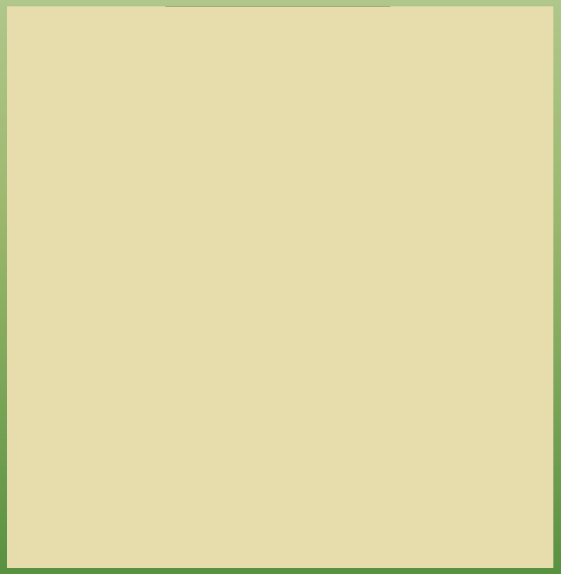

Белочка раскладывала орехи так:

Сколько орехов положит Белочка в четвертый ряд?

Спасибо за урок!