Математический диктант

Числа от 1 до 100. Сложение и вычитание

Математика

2-3 класс

УМК любой

Автор презентации: Фокина Лидия Петровна,
учитель начальных классов
МКОУ «СОШ ст. Евсино»
Искитимского района Новосибирской области
2015

© Фокина Лидия Петровна

Дорогой друг!

Пчёлка полетела за нектаром. Но произошла экологическая катастрофа и цветы утратили свои краски. Чтобы их вернуть, нужно правильно ответить на вопросы.

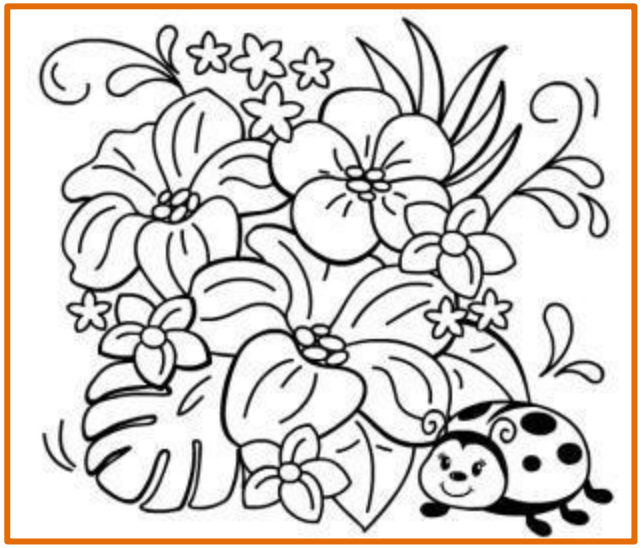

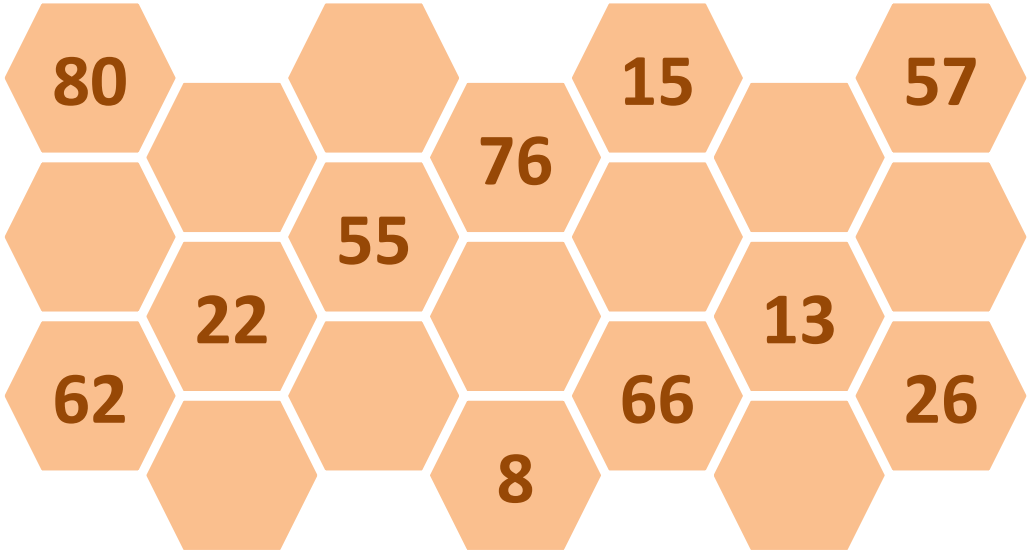

Вікоріна Лідія Петровна

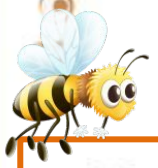

В библиотеке на одной полке стояло 37 книг, а на другой – 40. Из них ученикам выдали 22 книги. Сколько книг осталось?

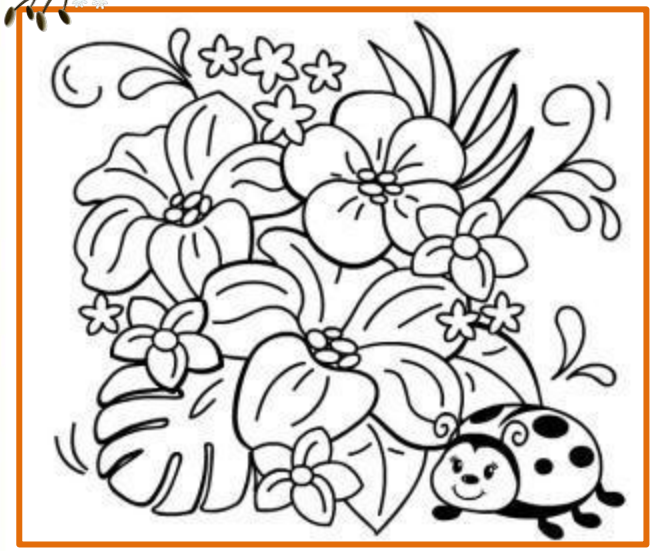

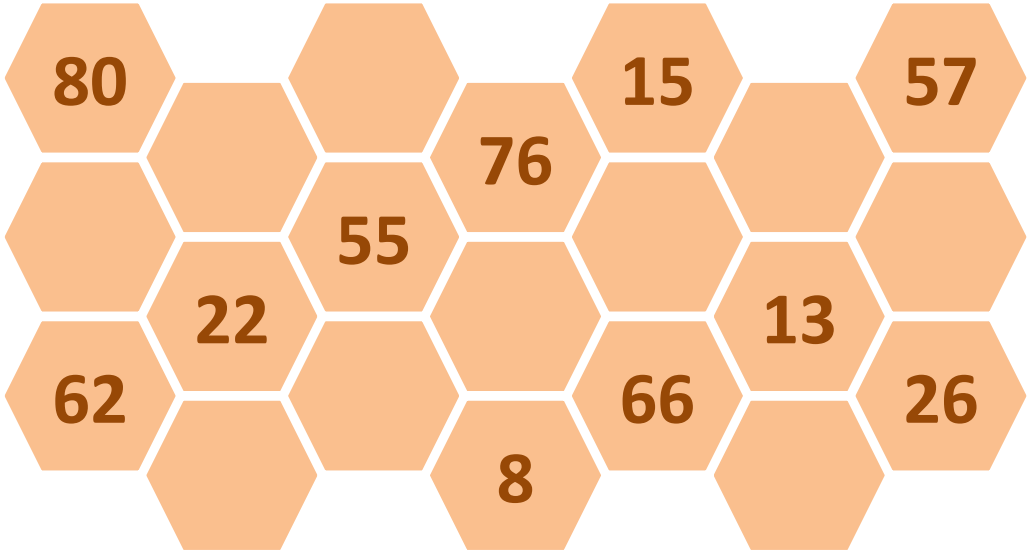

Вікторія Лідія Петровна

Число 64 увеличь на 16

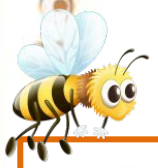

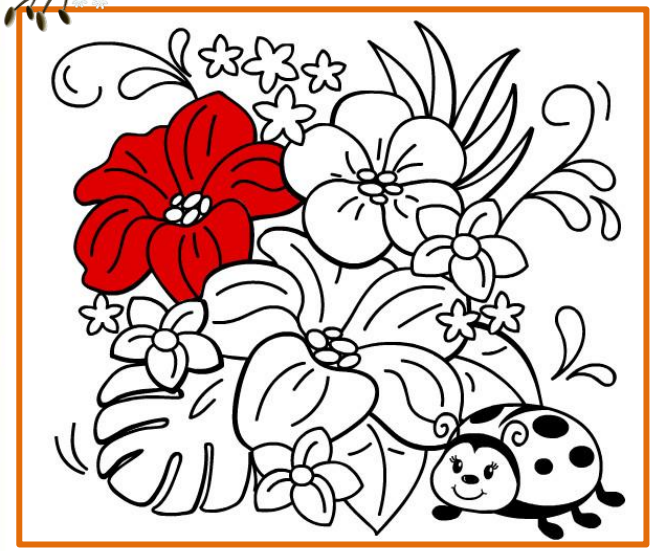

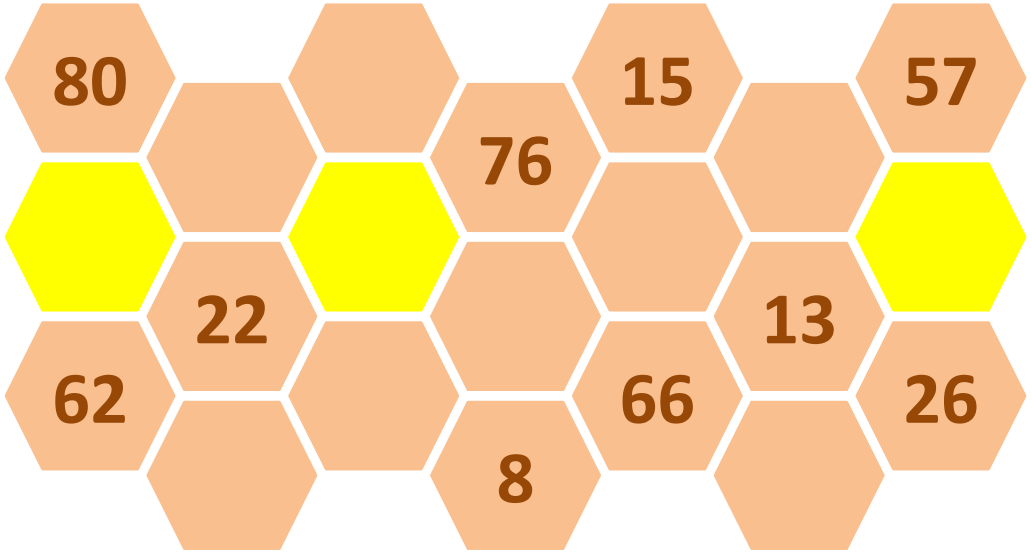

Вікторія Лідія Петровна

Число 75 уменьши на 9

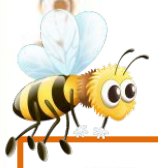

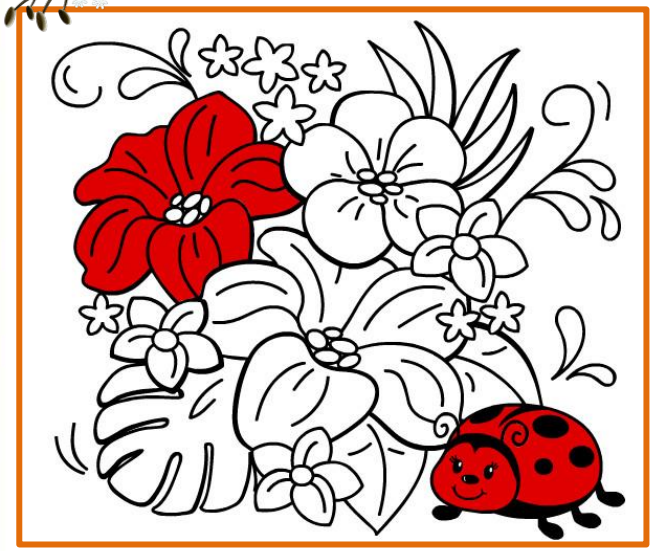

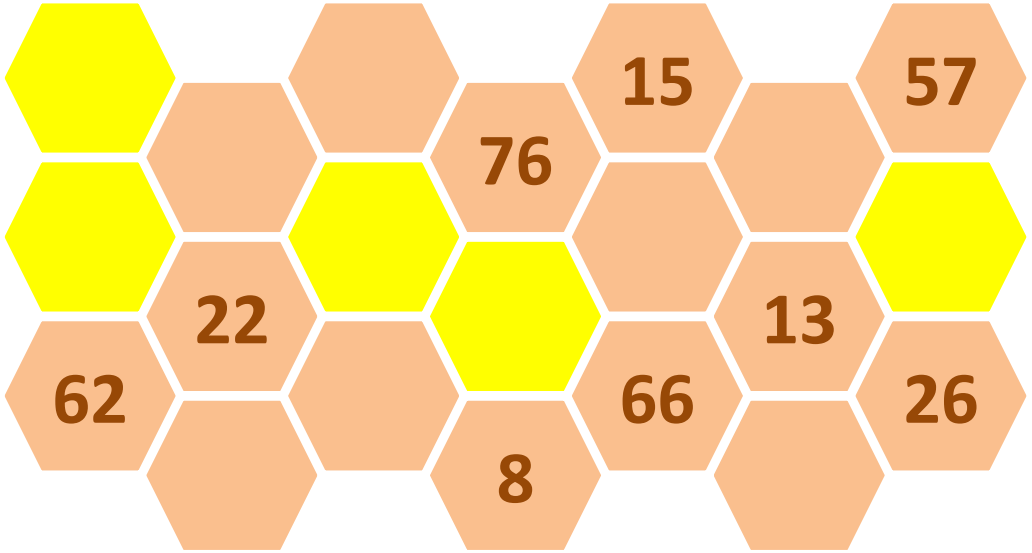

Вінокіна Лідія Петровна

Найди сумму чисел 49 и 8

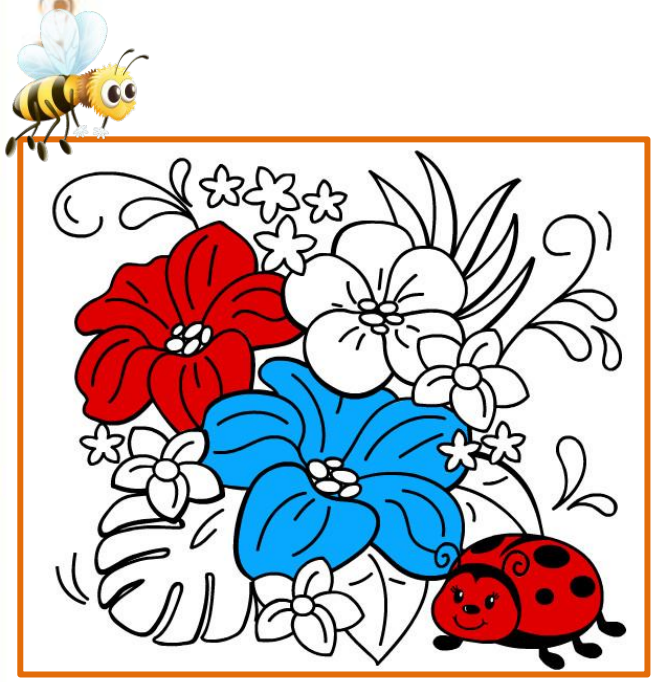

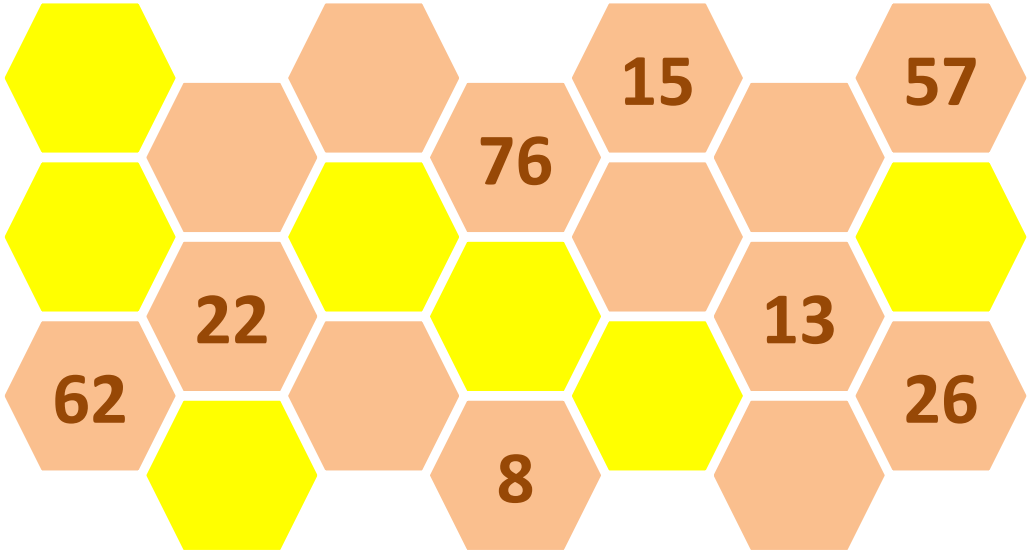

Вінокіна Лідія Петровна

На сколько число 54 больше, чем число 32

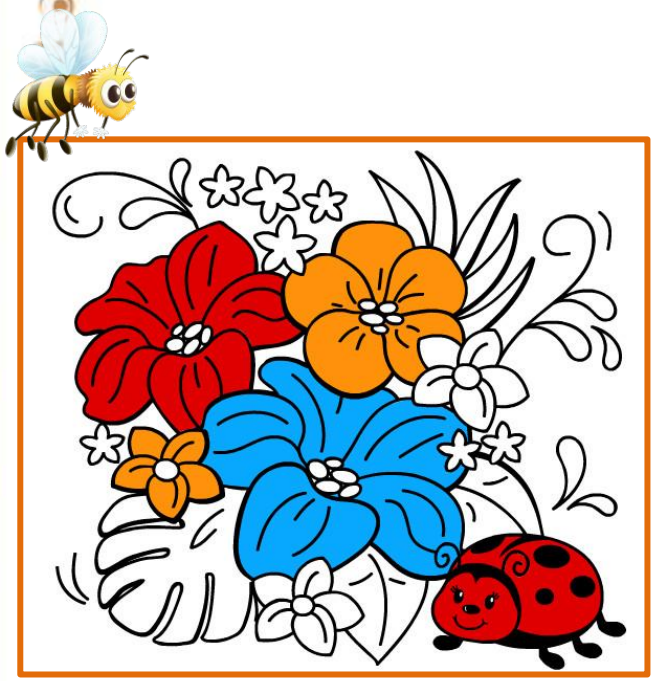

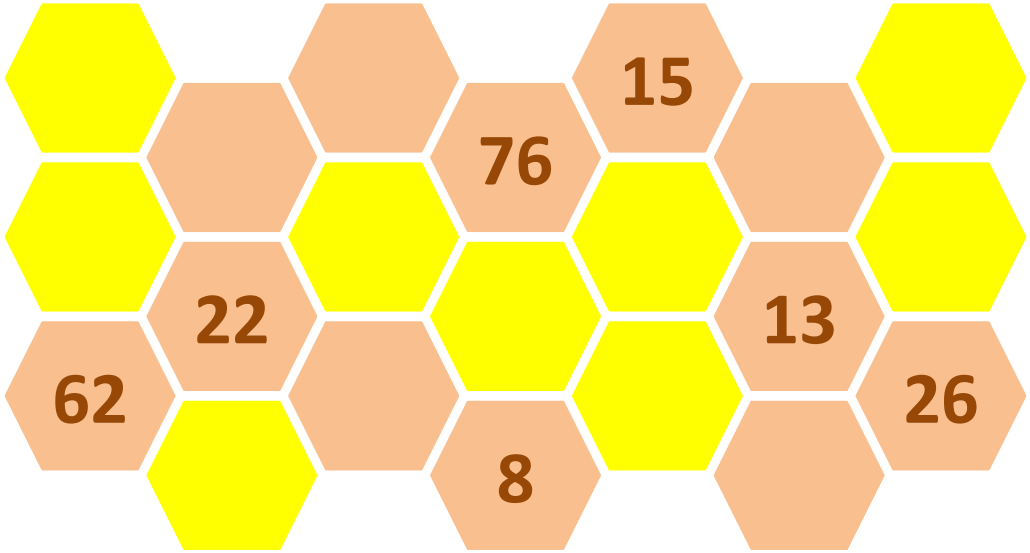

Вікторія Лідія Петровна

Сколько сантиметров в 7 дм 6 см?

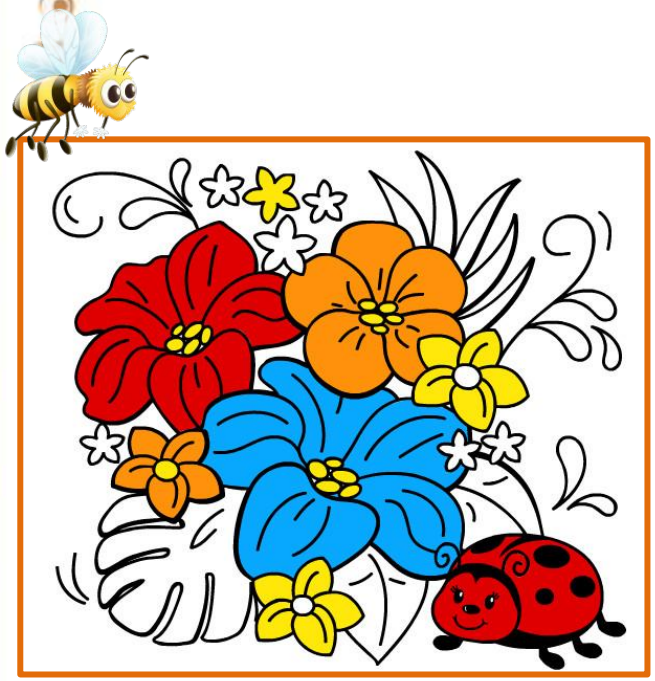

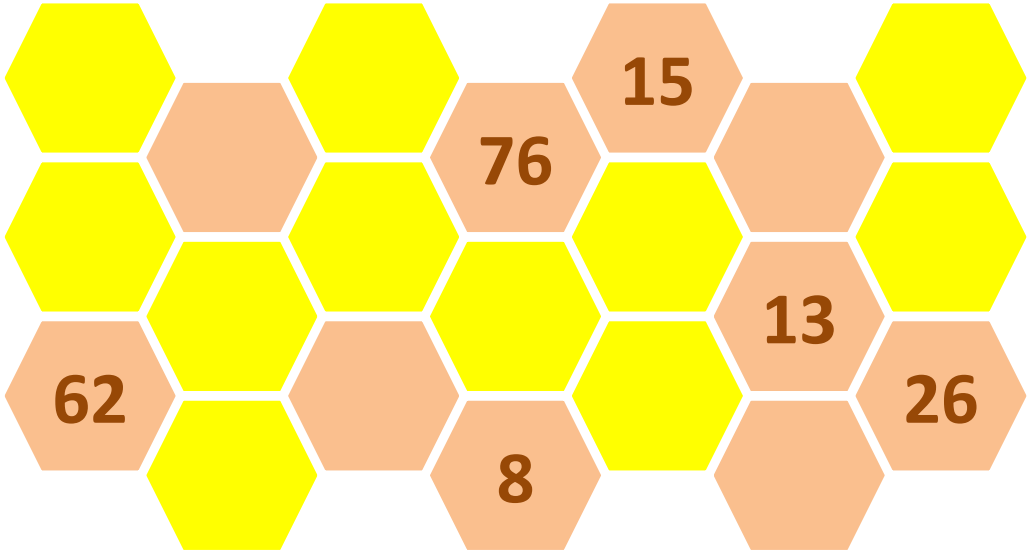

Вінокіна Лідія Петровна

Найди разность чисел 34 и 8

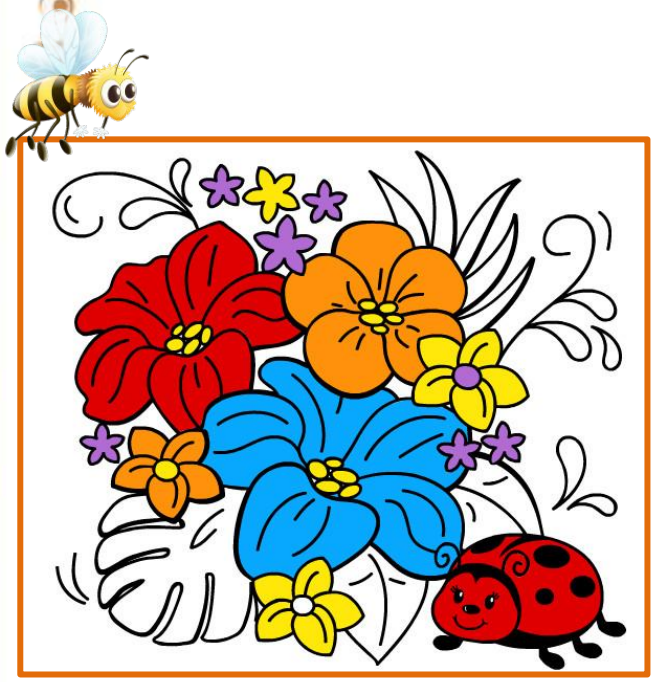

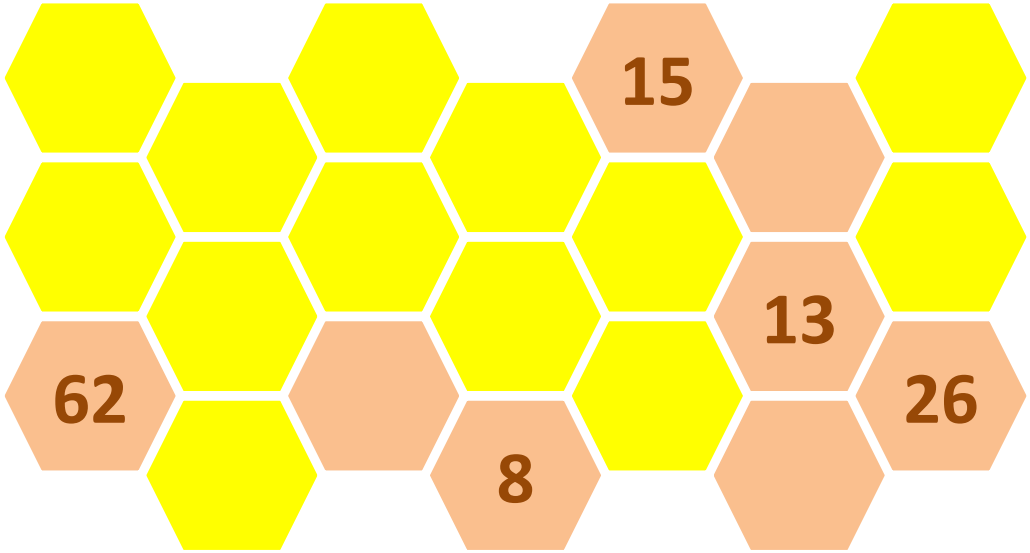

Вікторія Лідія Петровна

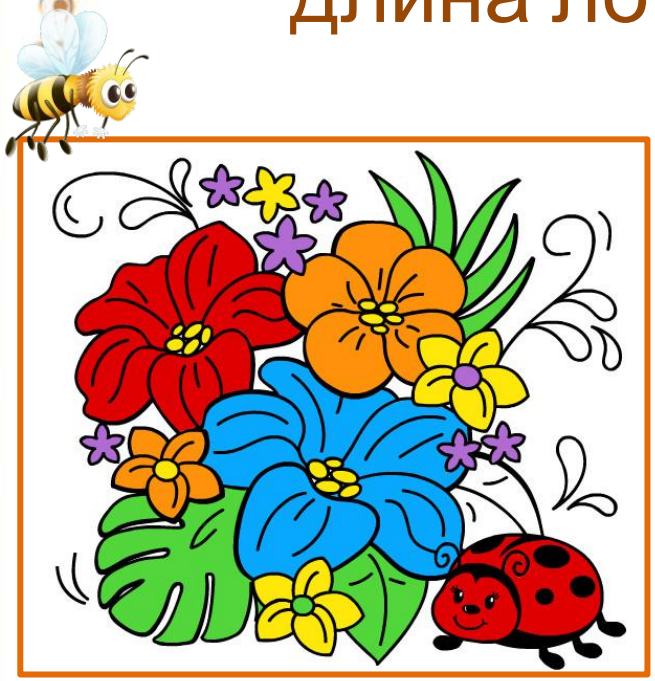

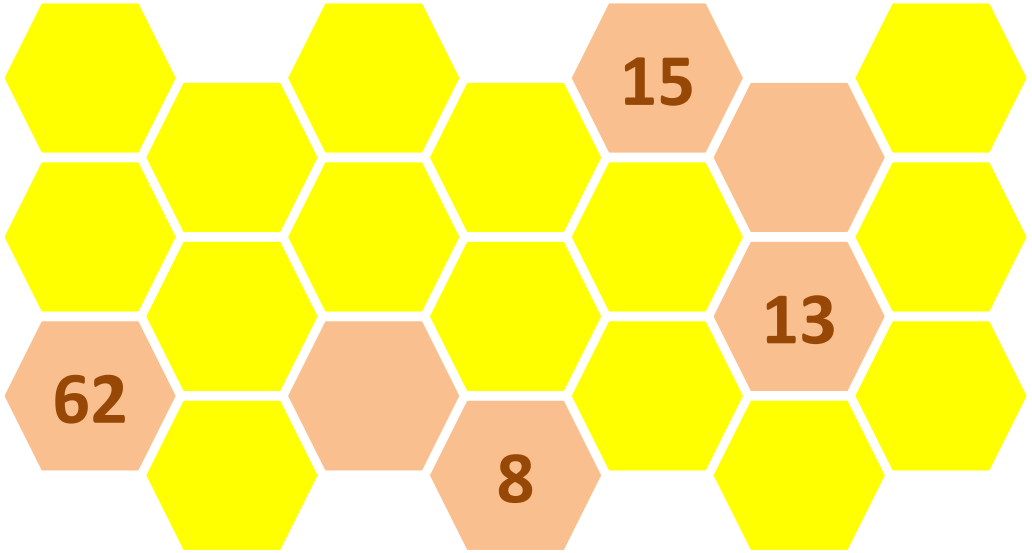

Длина первого звена ломаной равна 7 см, длина второго звена – 10 см. Чему равна длина третьего звена, если длина ломаной составляет 25 см?

Вікторія Лідія Петровна

Какое число надо вычесть из 60, чтобы получить 47?

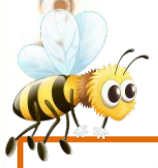

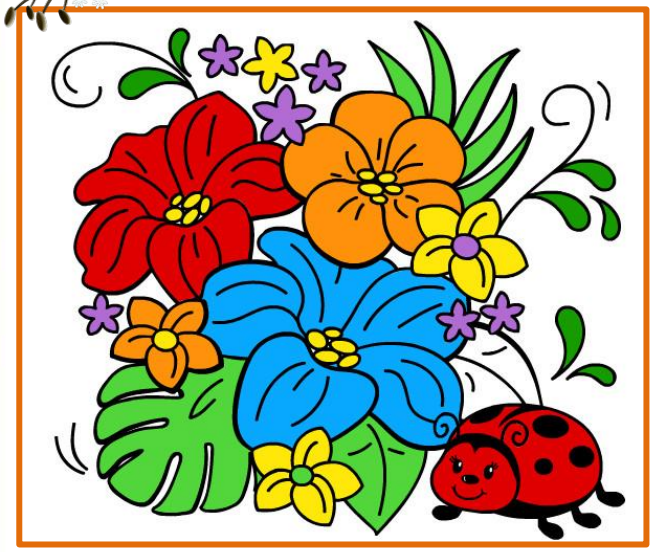

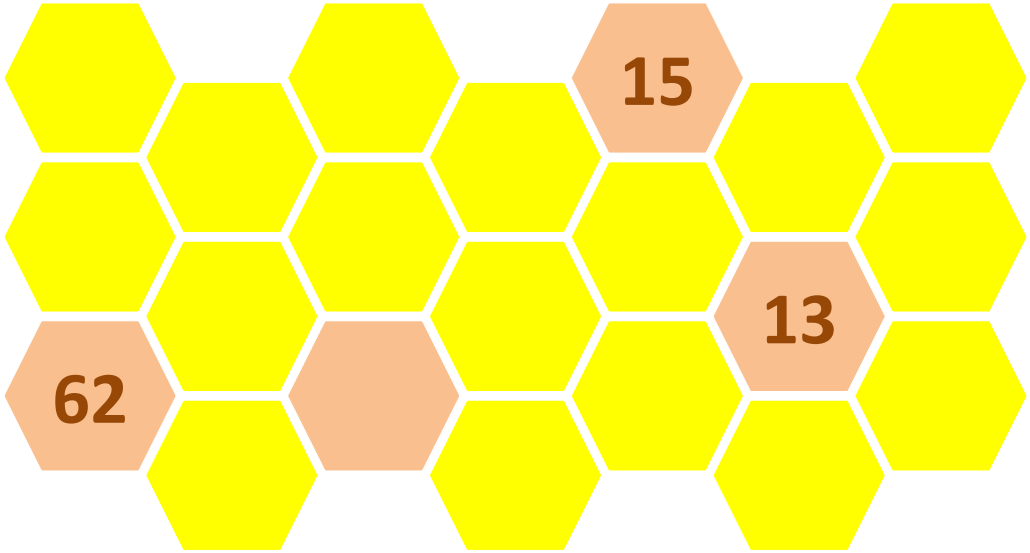

Вікторія Лідія Петровна

При каком значении d равенство d – 54 = 8 верно?

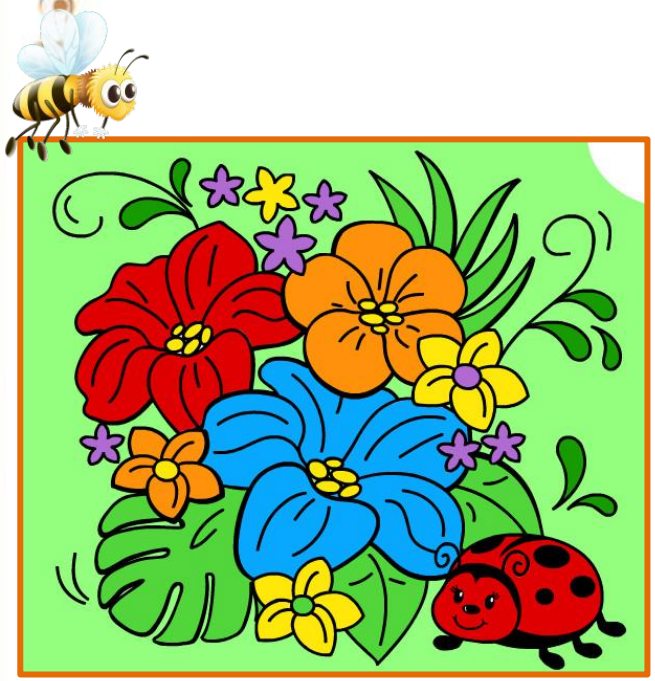

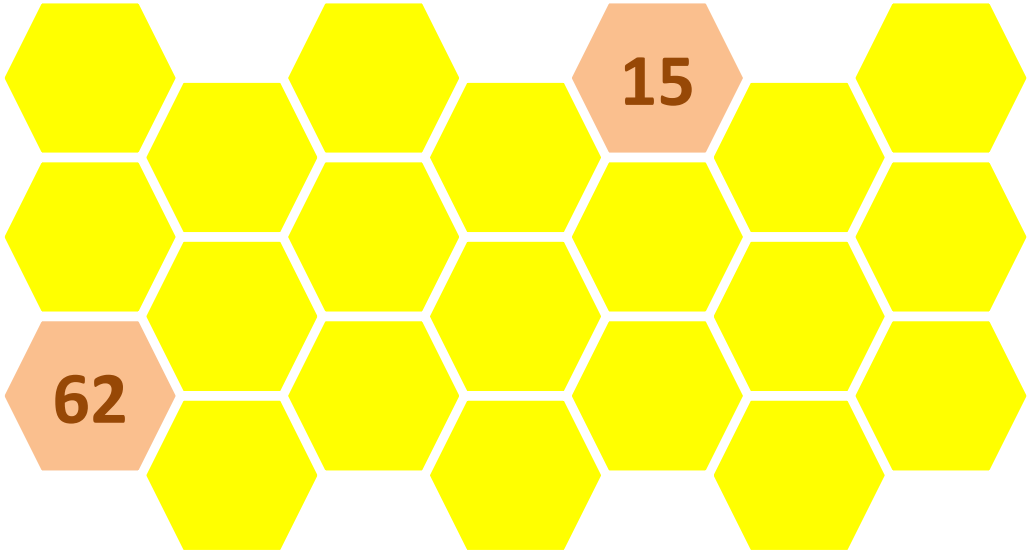

Вірсікіна Лідія Петровна

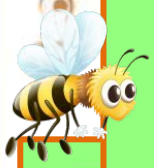

Информационные источники

- Дмитриева О. И. Математические диктанты. 3 класс. М.: ВАКО, 2014, 48 с.
- Цветы http://img-fotki.yandex.ru/get/6620/16969765.9e/0_6a989_bbdcde44_M.png
- Шары http://img-fotki.yandex.ru/get/6613/16969765.6d/0_697e9_45152006_M.png
- Рамка http://img-fotki.yandex.ru/get/6612/16969765.49/0_68dfb_2ce6a8e7_L.png
- Раскраска http://igraem.pro/raskraski/raskraska-buket/
- Пчёлка http://www.playcast.ru/uploads/2015/05/11/13557783.png
- Жужжание

Работа выполнена в рамках творческой мастерской
«Приемы медиадидактики в творчестве учителя»
на сайте http://nachalka26.ucoz.com

Вікоріне Лідія Петровна