На сколько больше?
На сколько меньше?

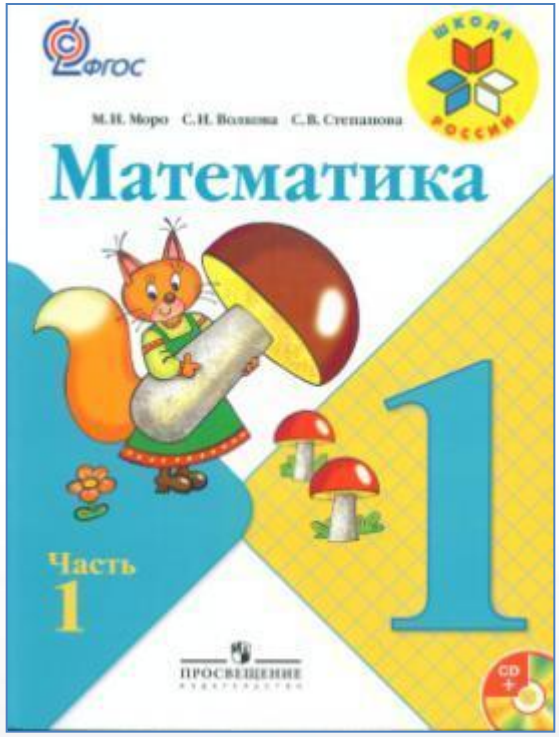

Урок 2

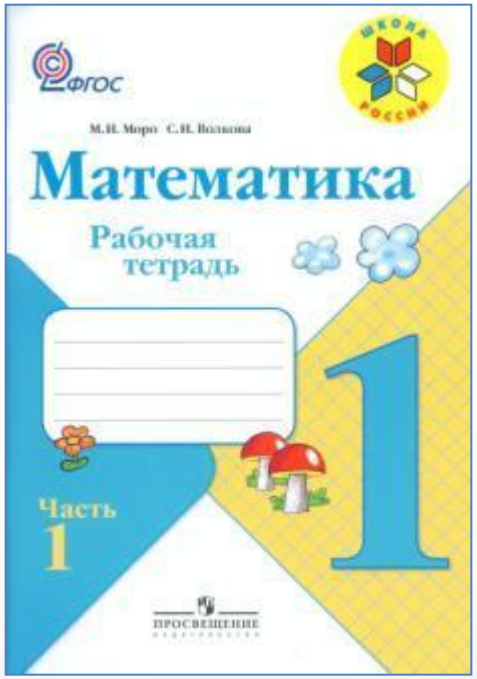

СЧЁТ ПРЕДМЕТОВ

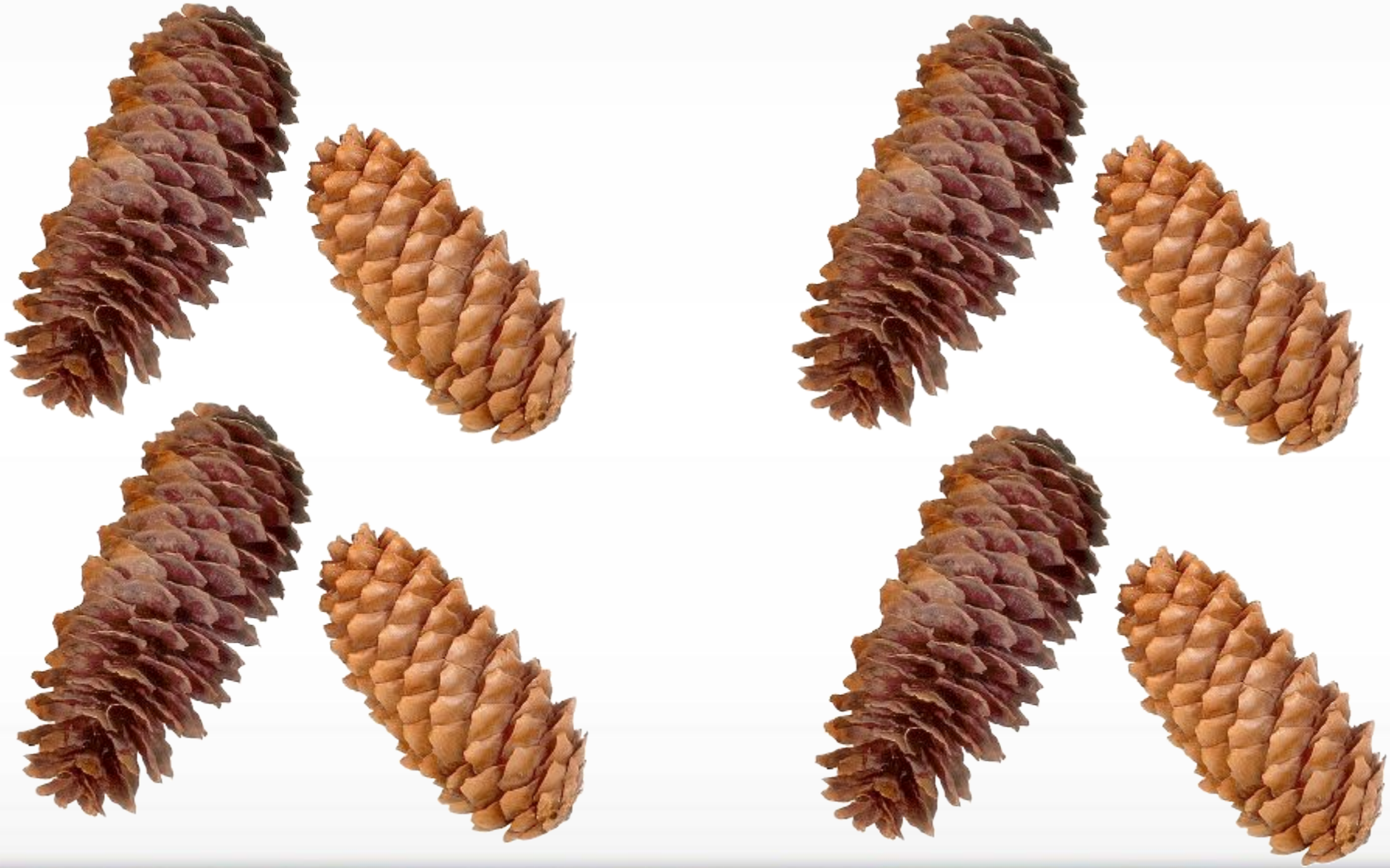

8

СЧЁТ ПРЕДМЕТОВ

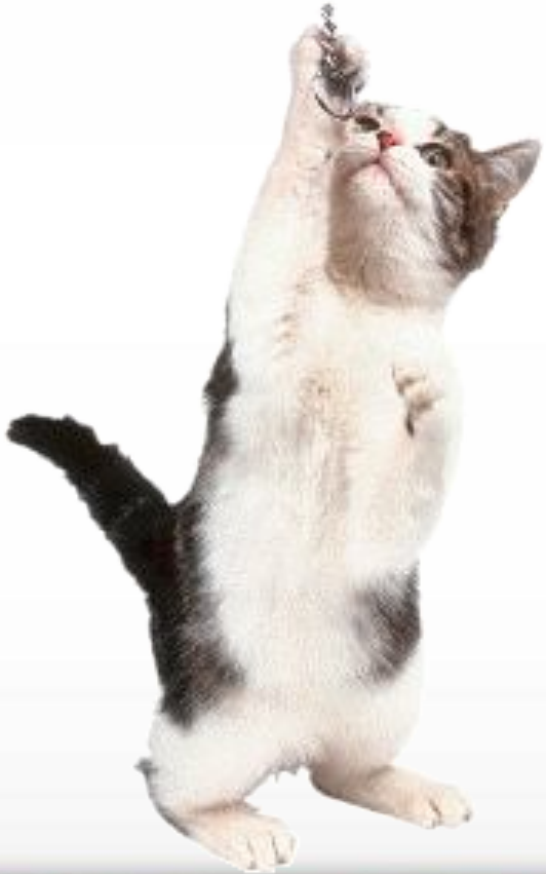

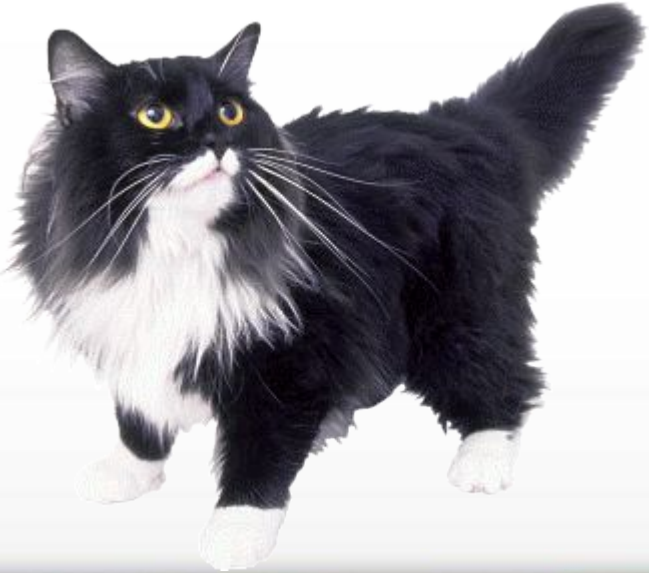

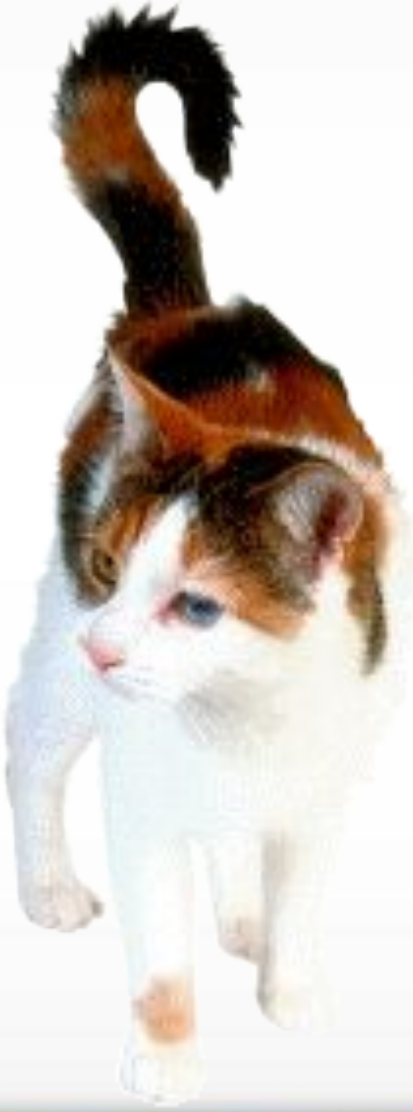

3

СЧЁТ ПРЕДМЕТОВ

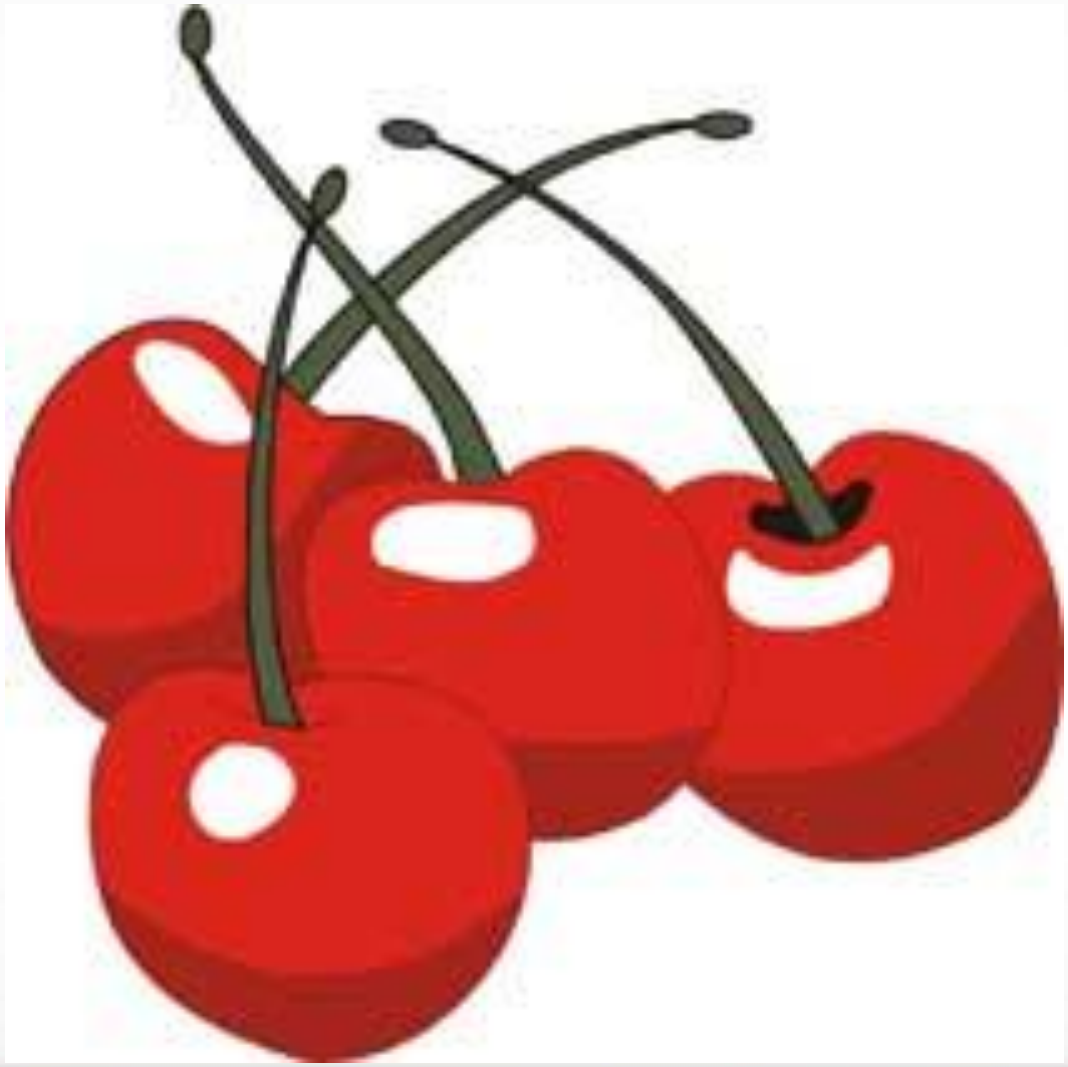

4

СЧЁТ ПРЕДМЕТОВ

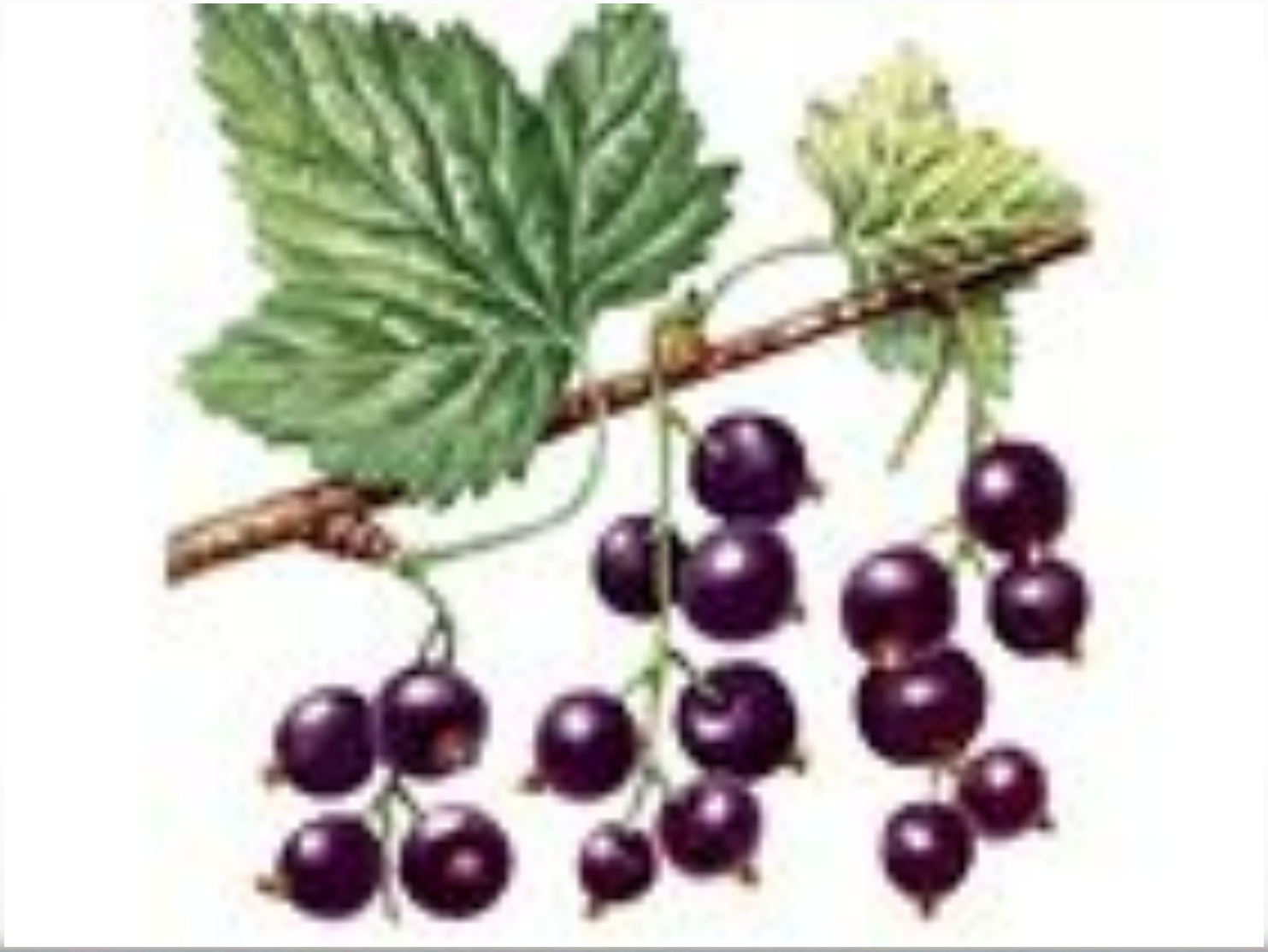

17

СЧЁТ ПРЕДМЕТОВ

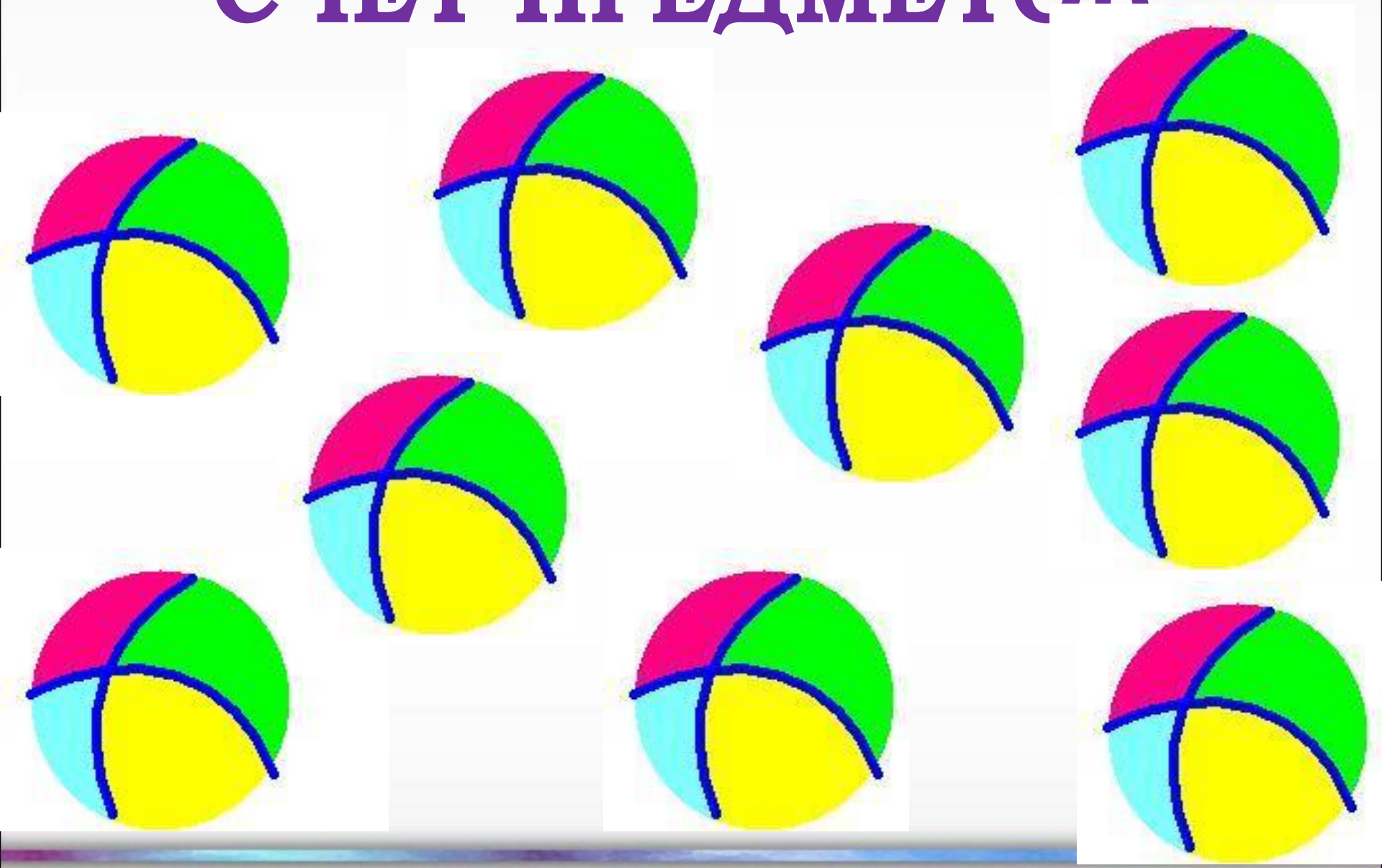

9

Слушай и считай !

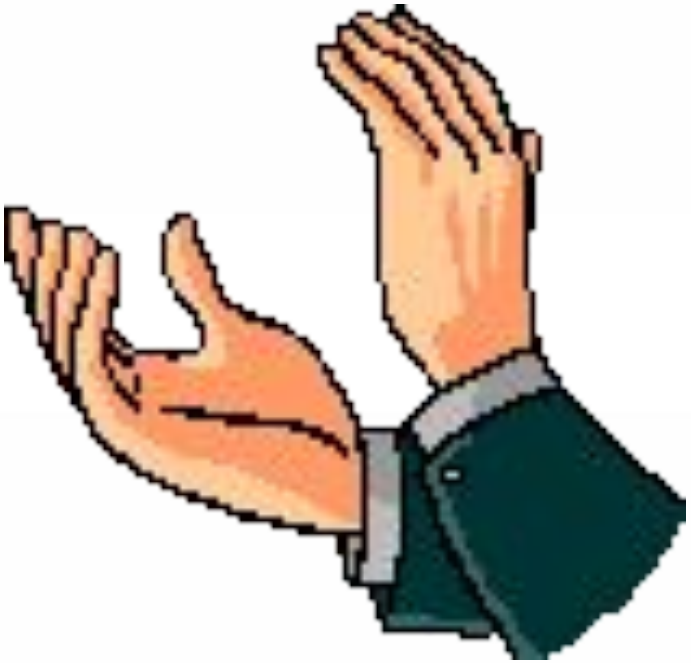

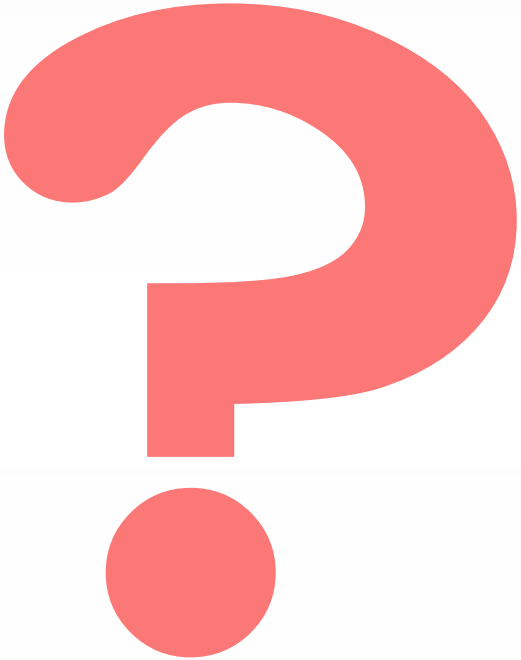

ФИЗКУЛЬТМИНУТКА

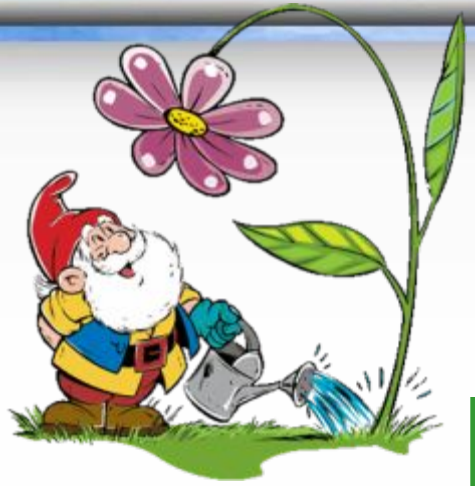

Гномик

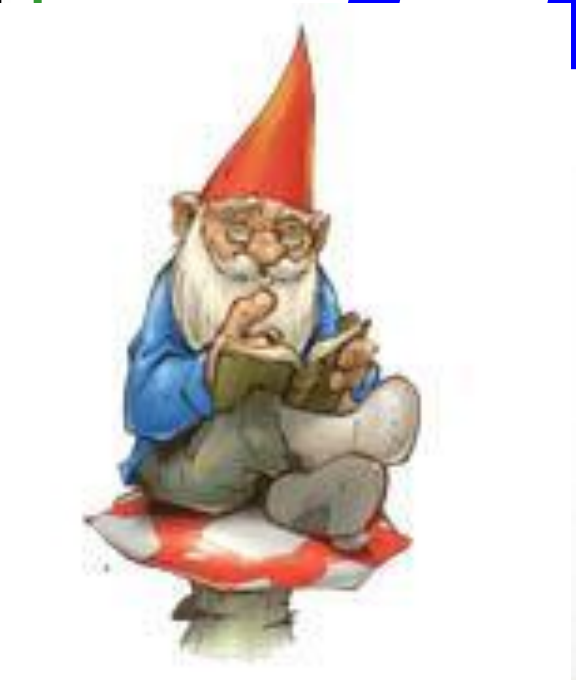

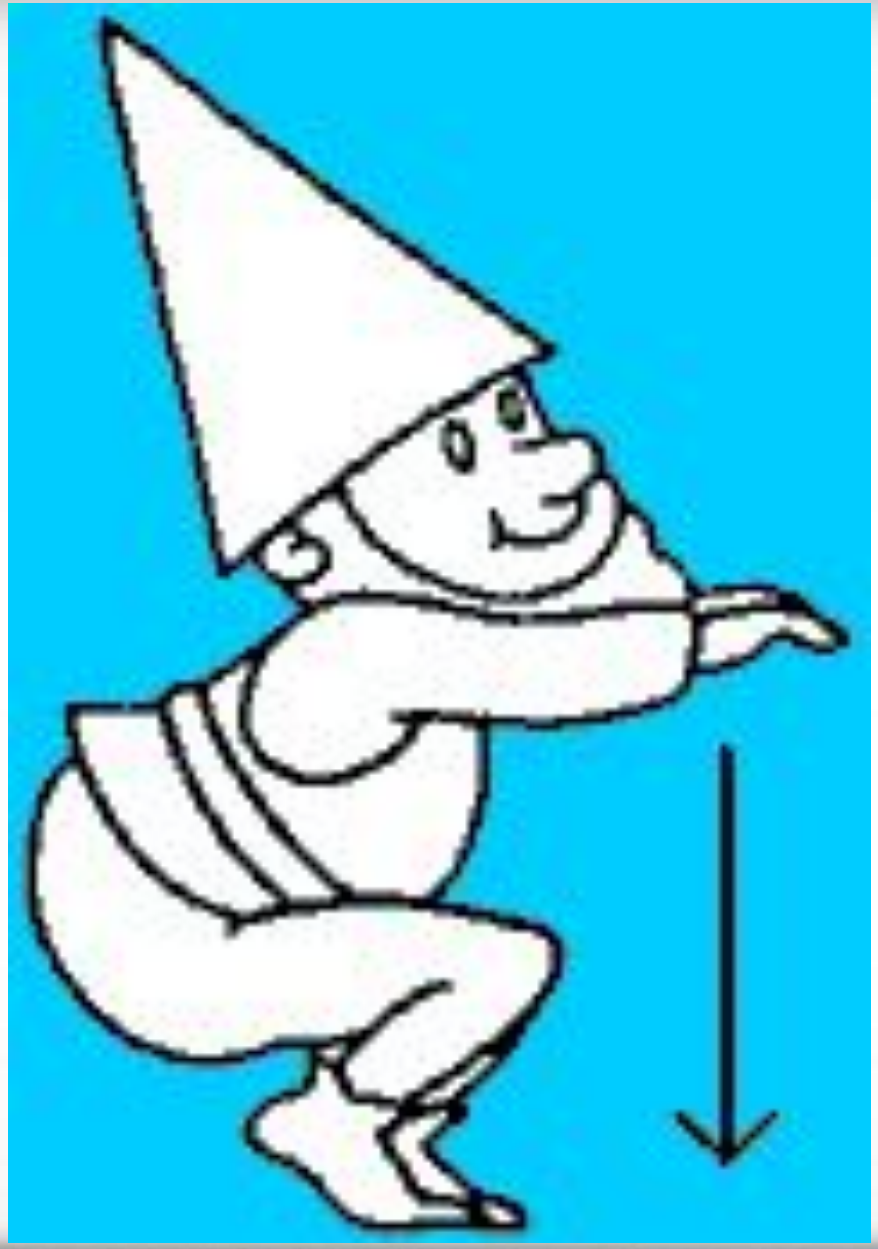

присели

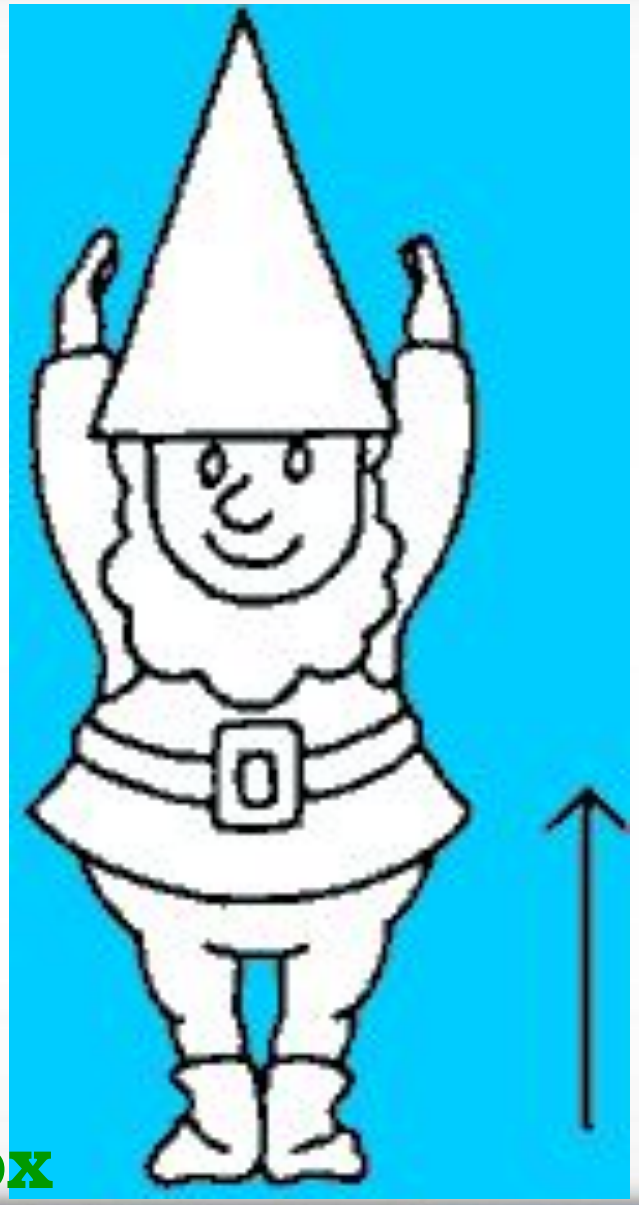

потянулись вверх

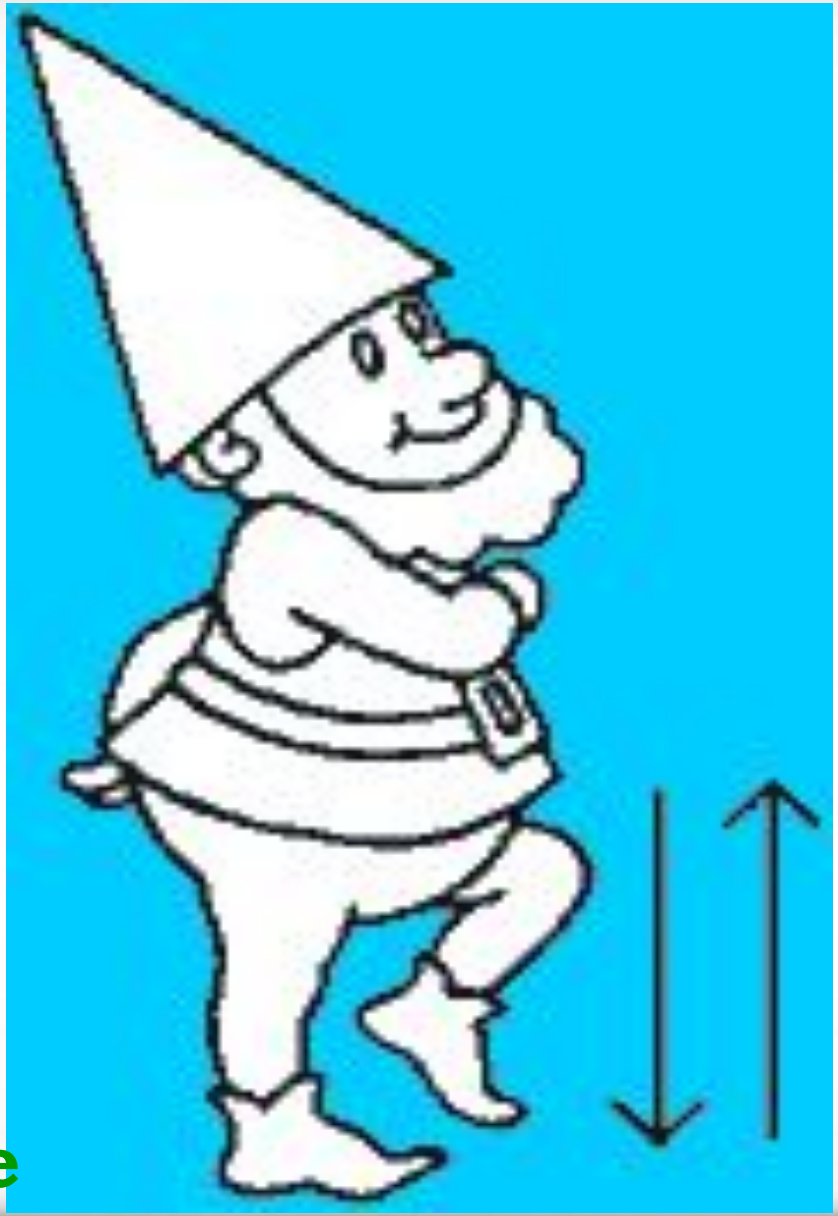

шагаем на месте

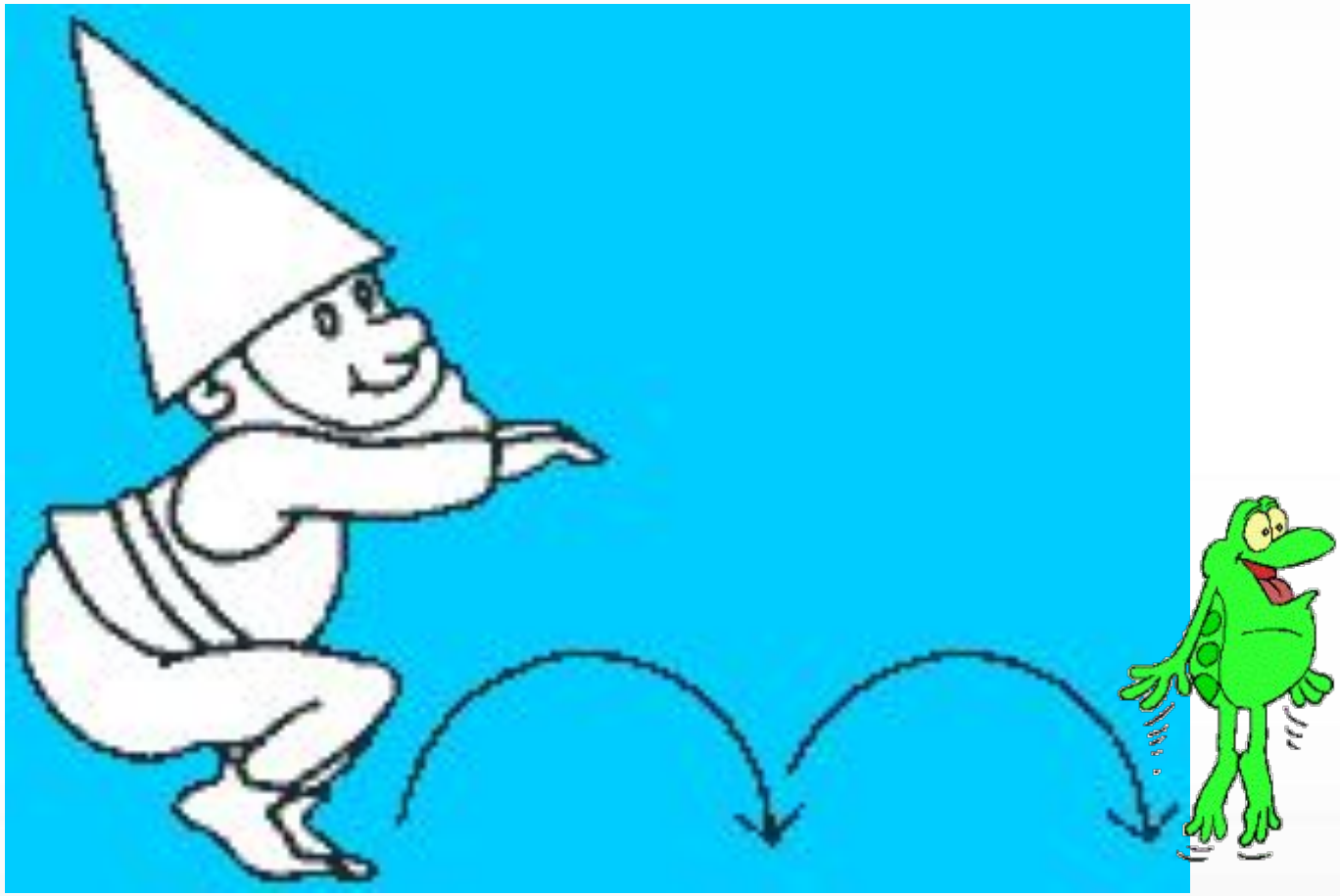

прыгаем

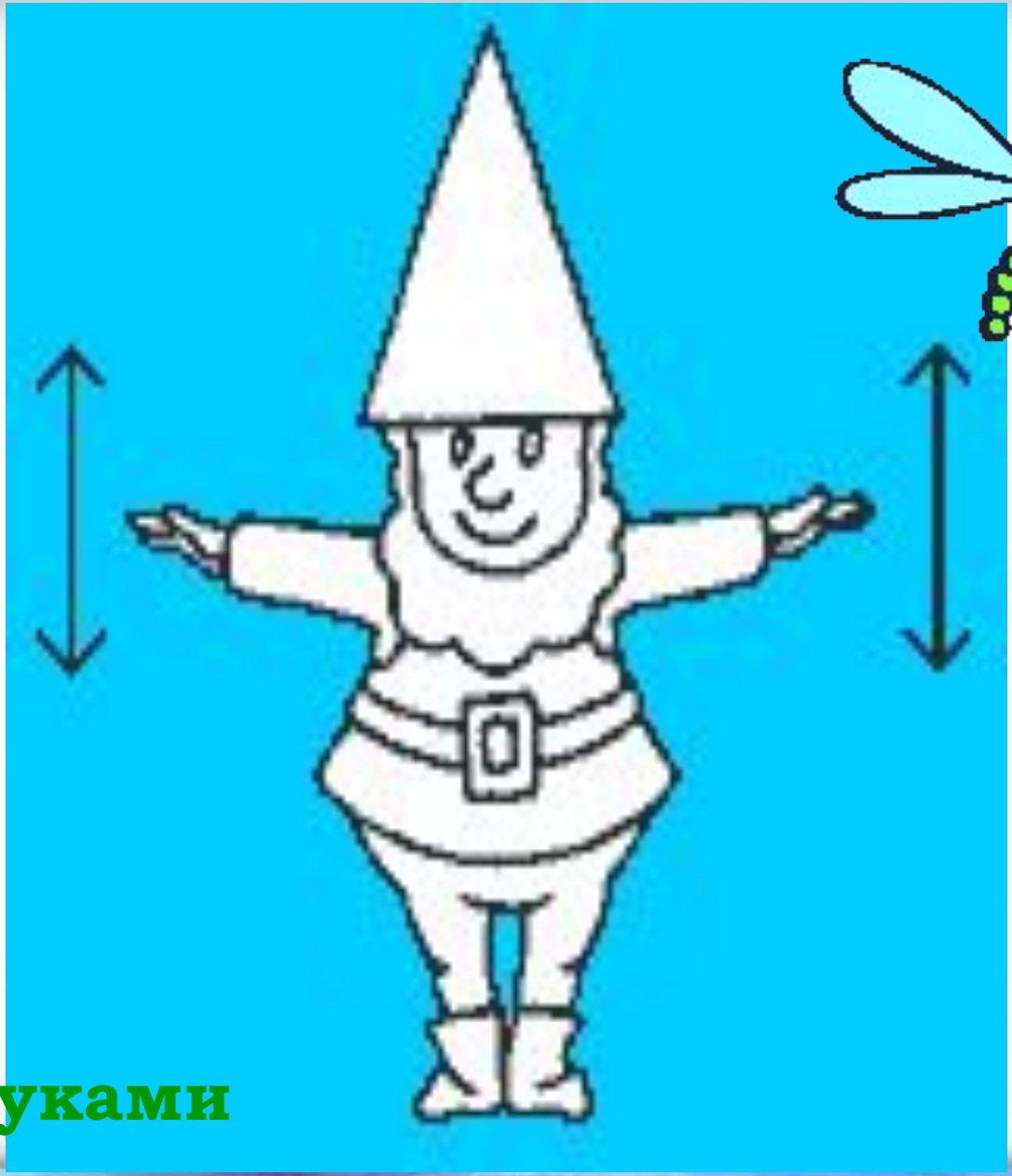

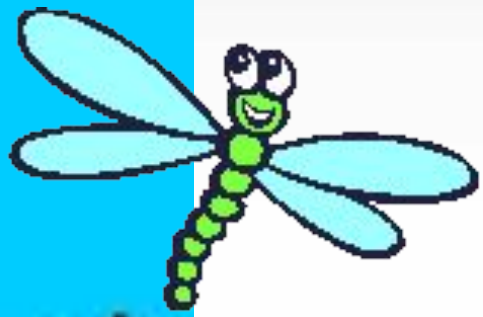

машем руками

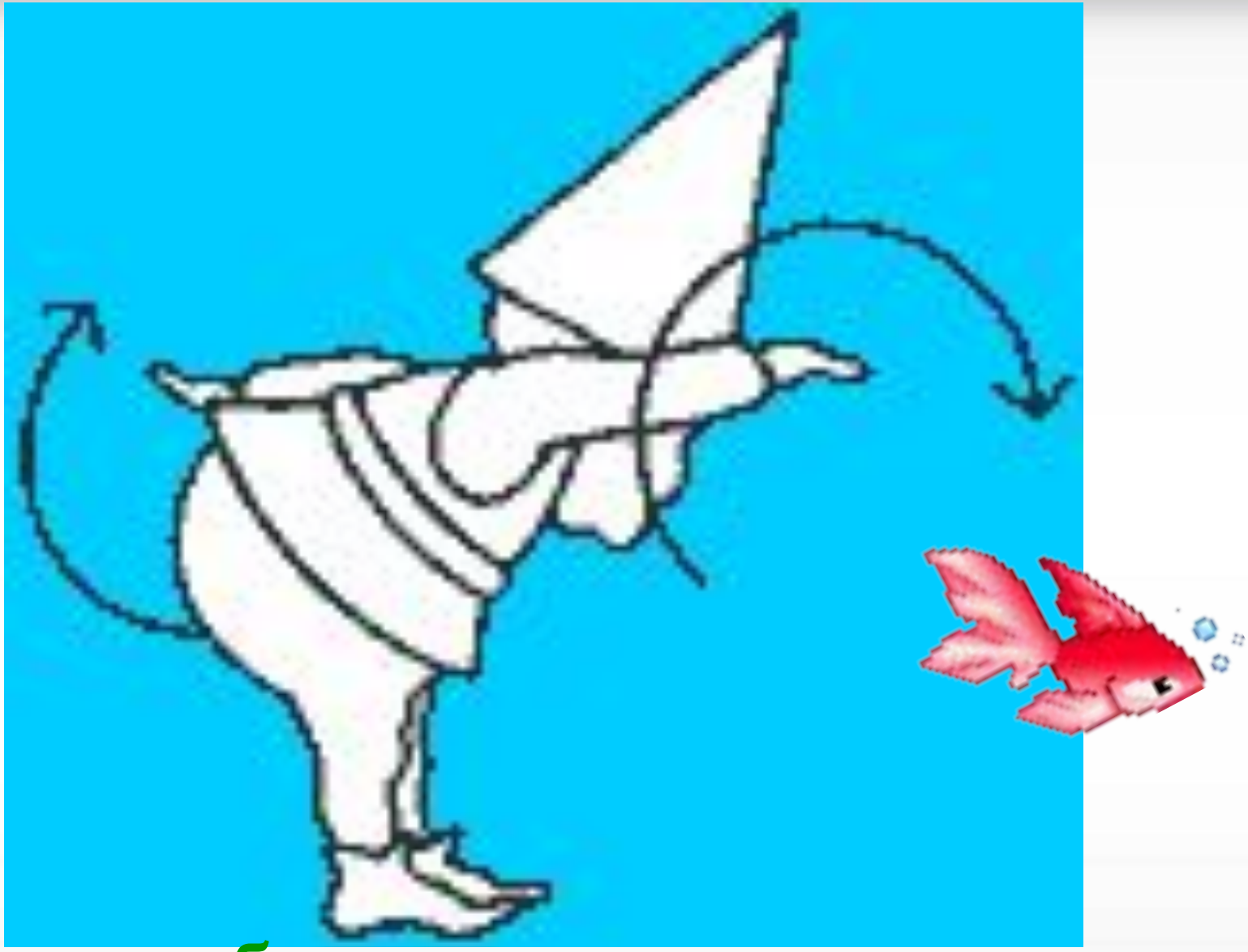

«плывем» любым стилем

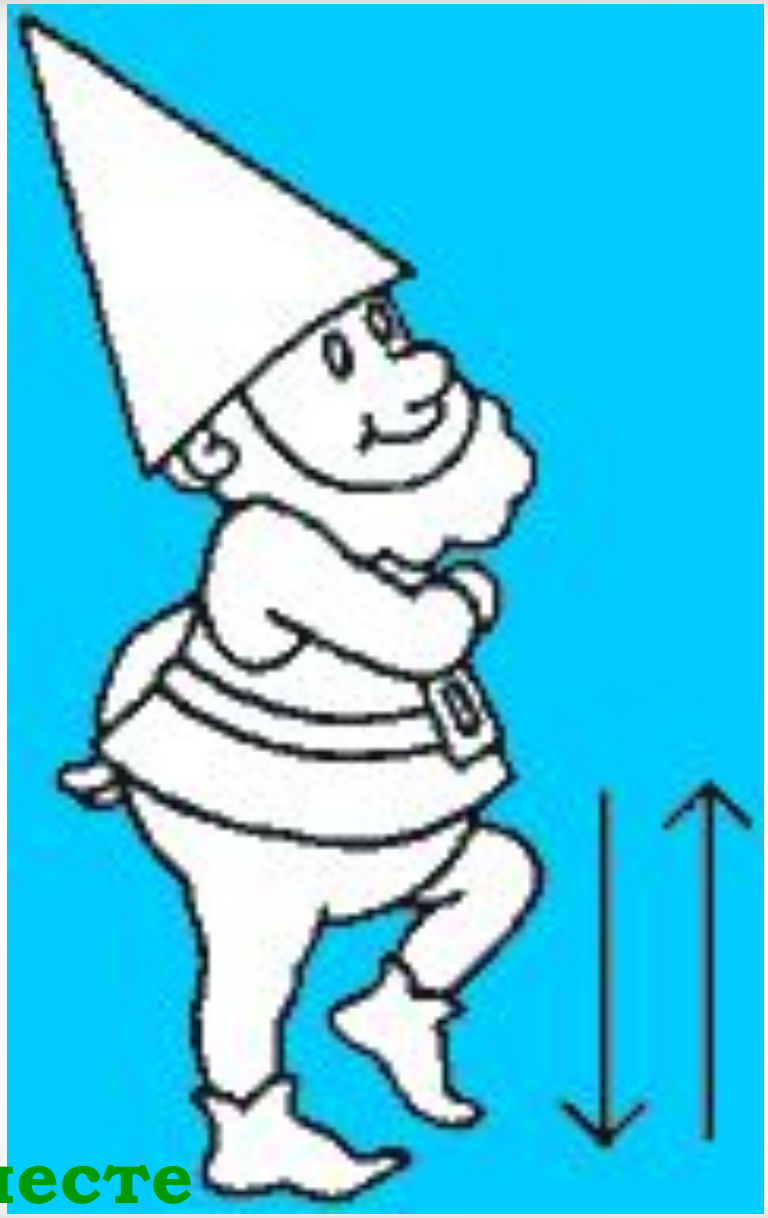

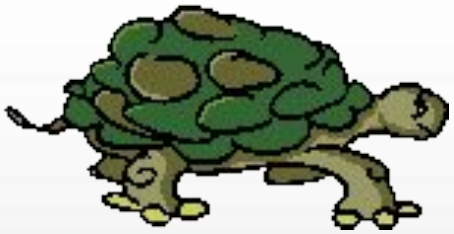

шагаем на месте

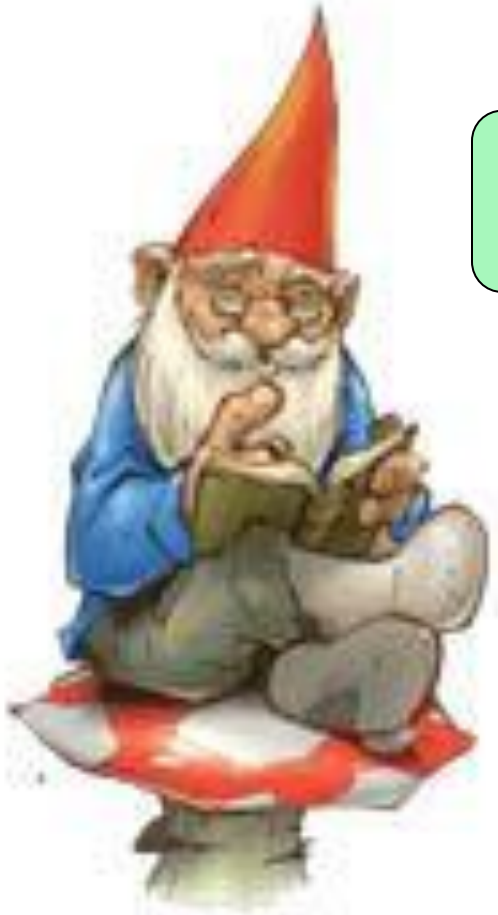

Будьте здоровы!

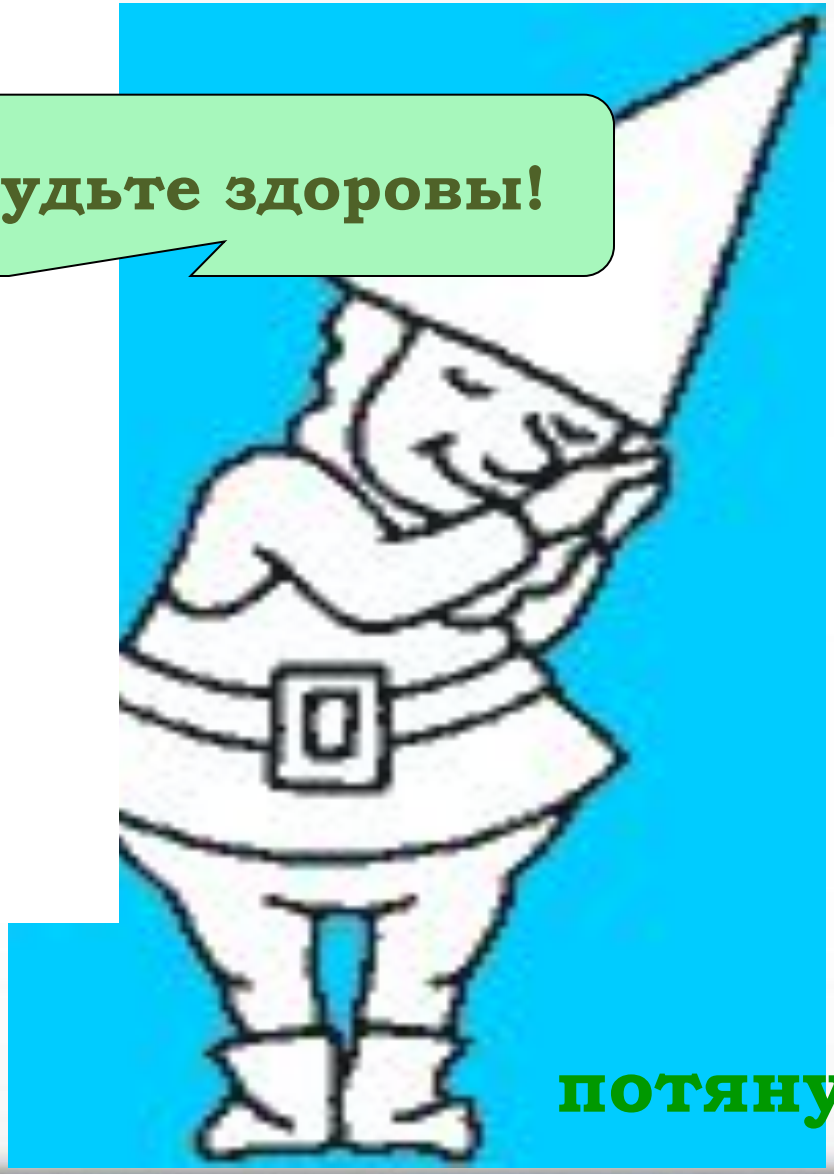

наклоны

потянулись

Стр. 14 – 15

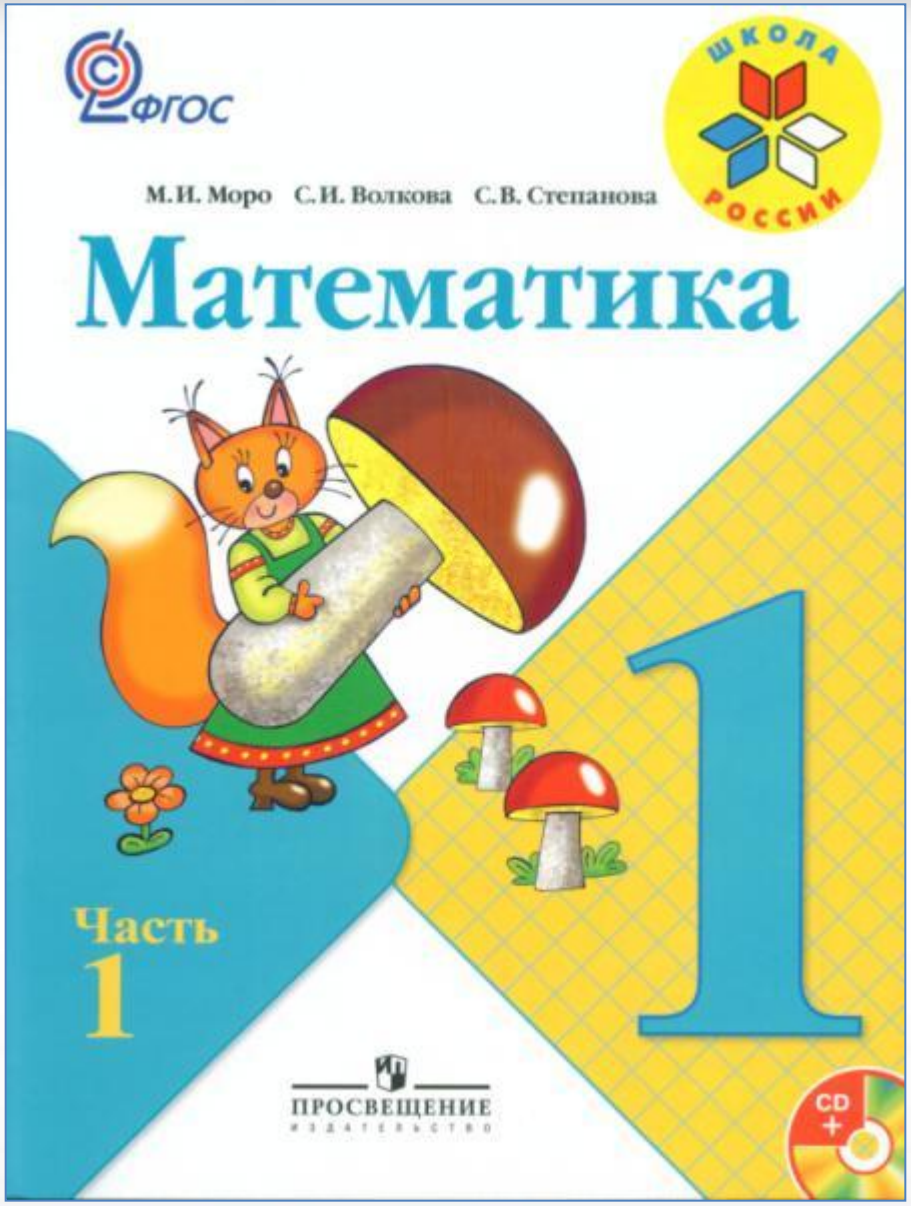
ФГОС
ШКОЛА РОССИИ
М.И. Моро С.И. Волкова С.В. Степанова
Математика
1
Часть 1
ПРОСВЕЩЕНИЕ
ИЗДАТЕЛЬСТВО
CD +

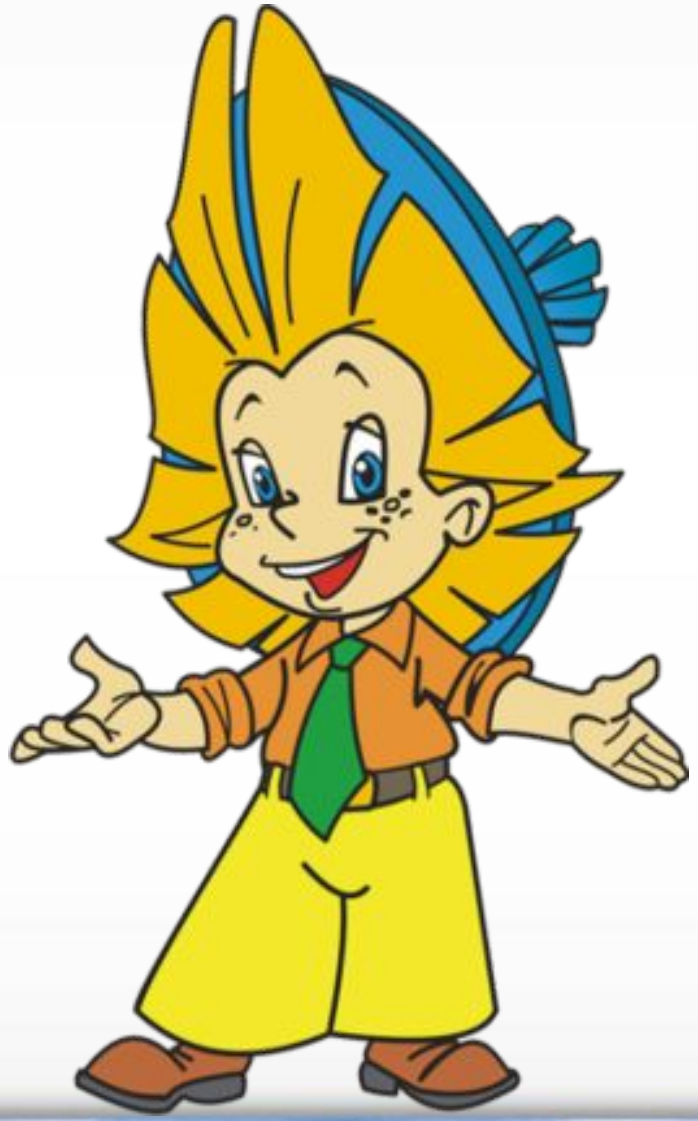

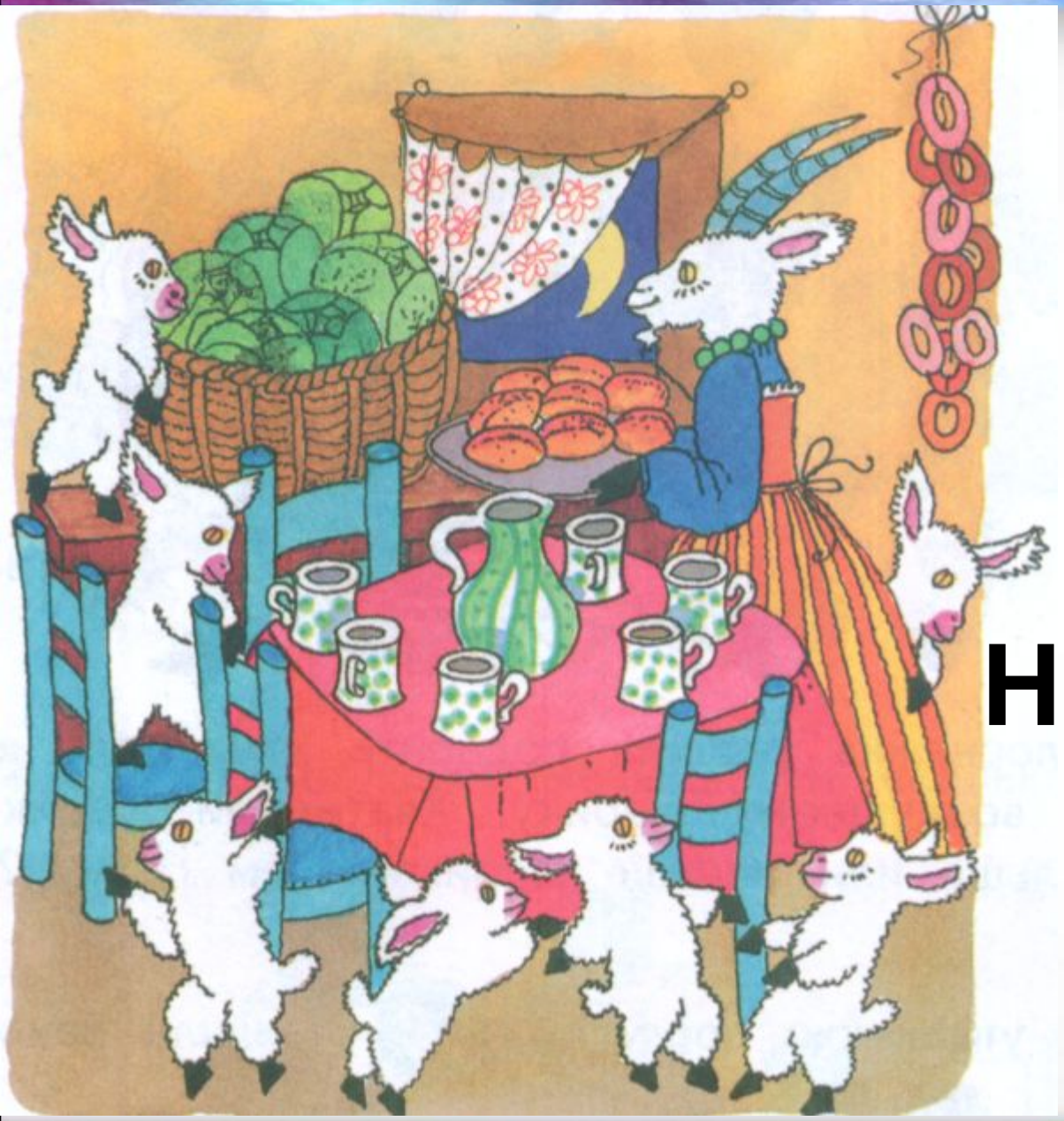

Больше?
Меньше?
На сколько?

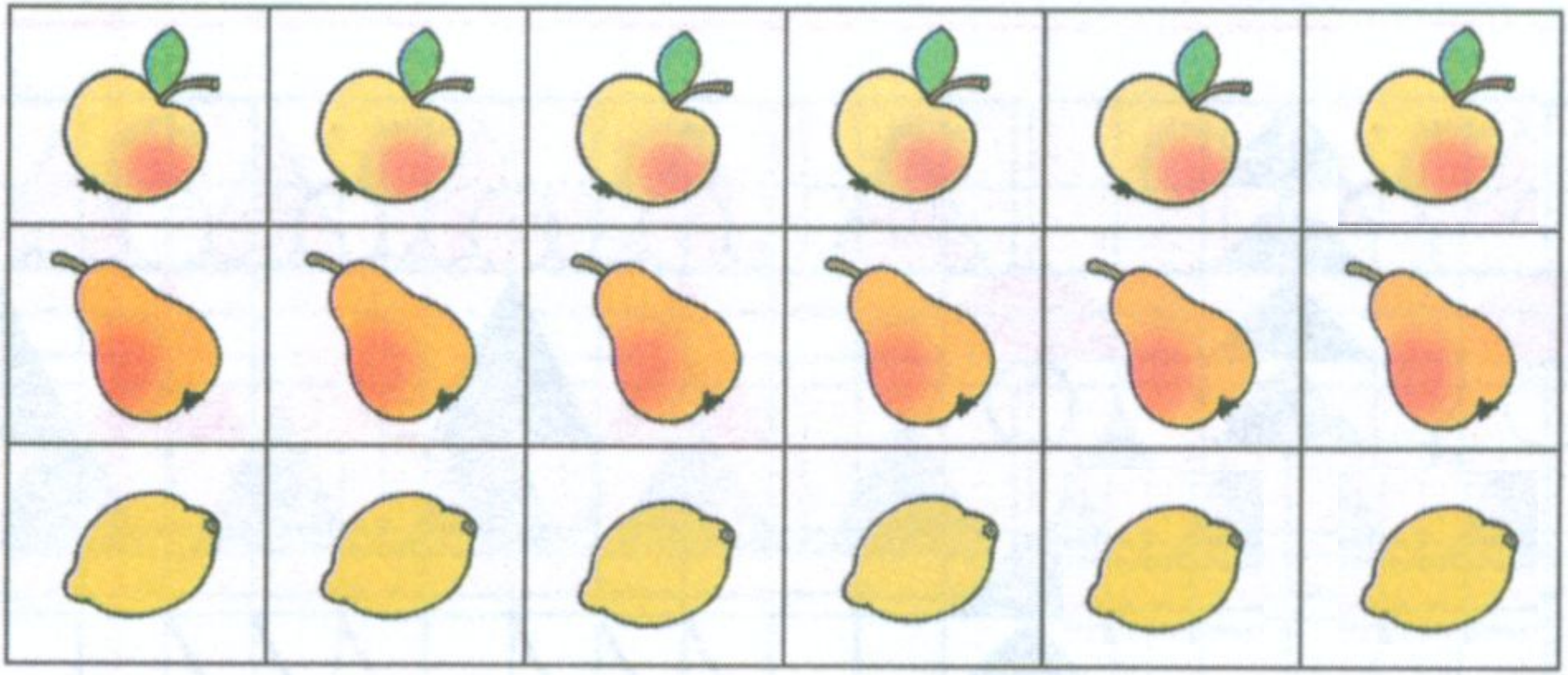

1 способ – добавить

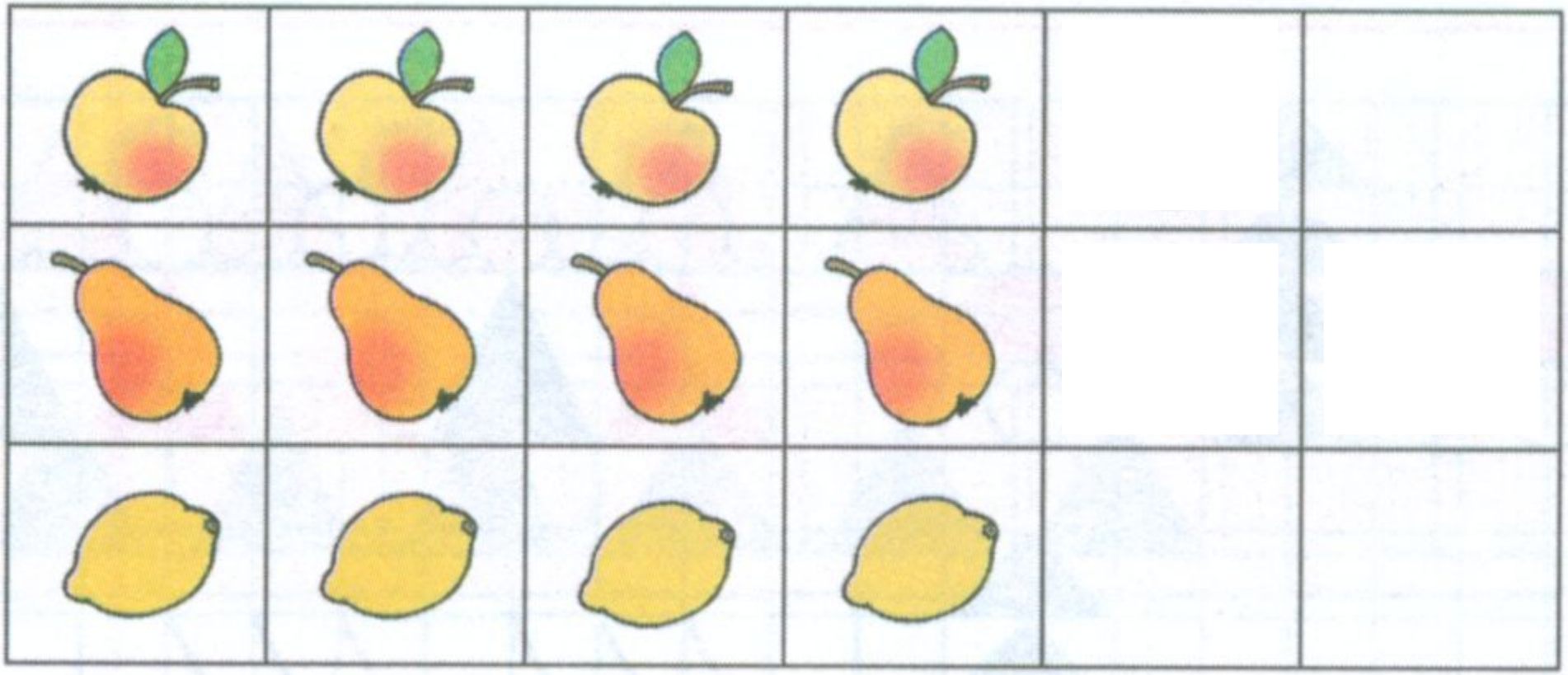

2 способ – убрать

Физминутка для глаз

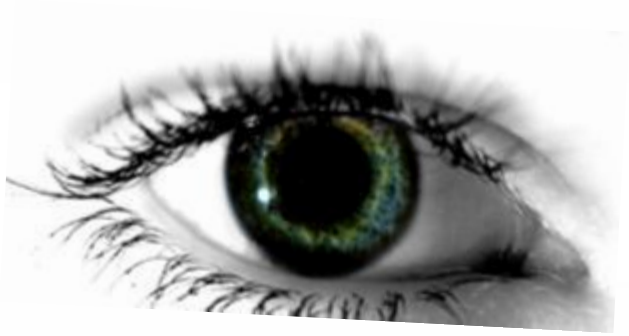

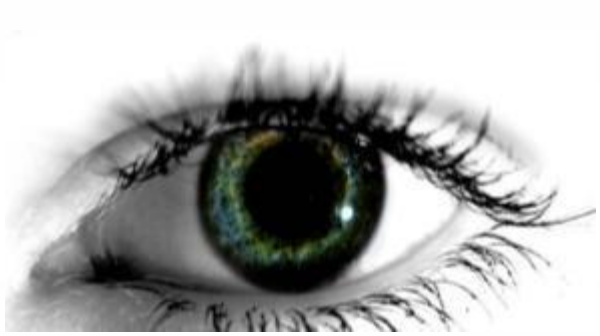

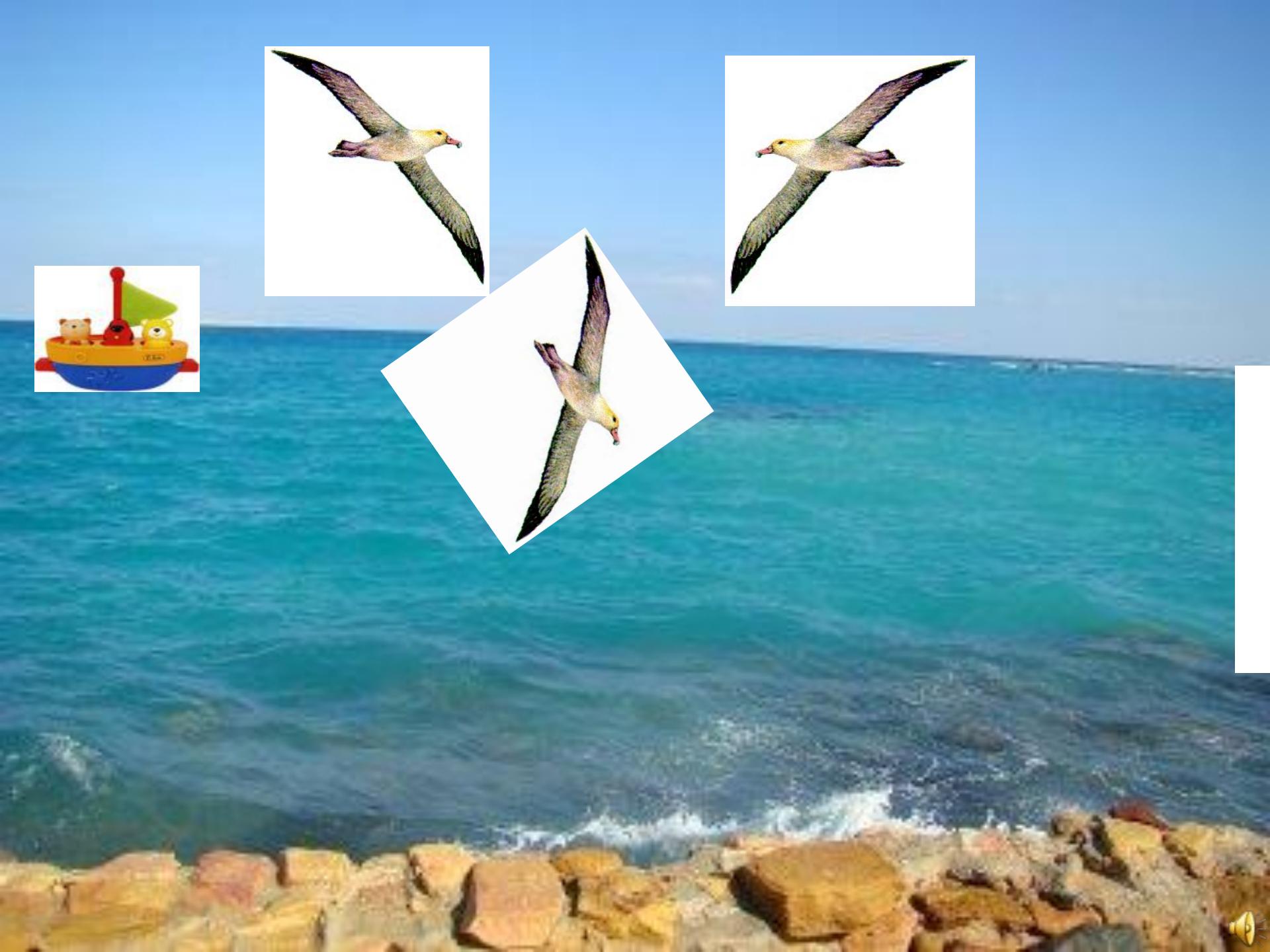

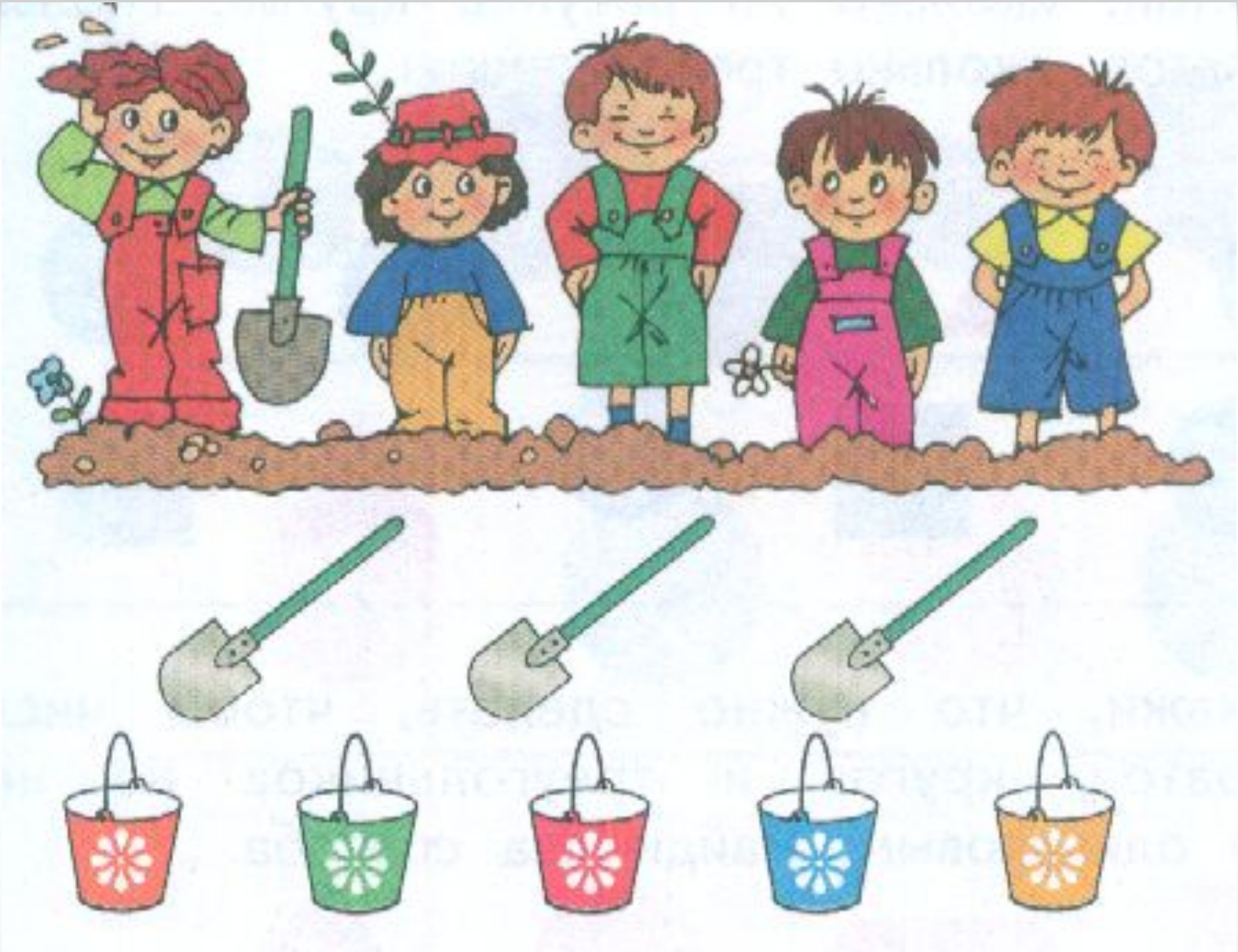

Сравни рисунки. Чем они похожи? Чем различаются?

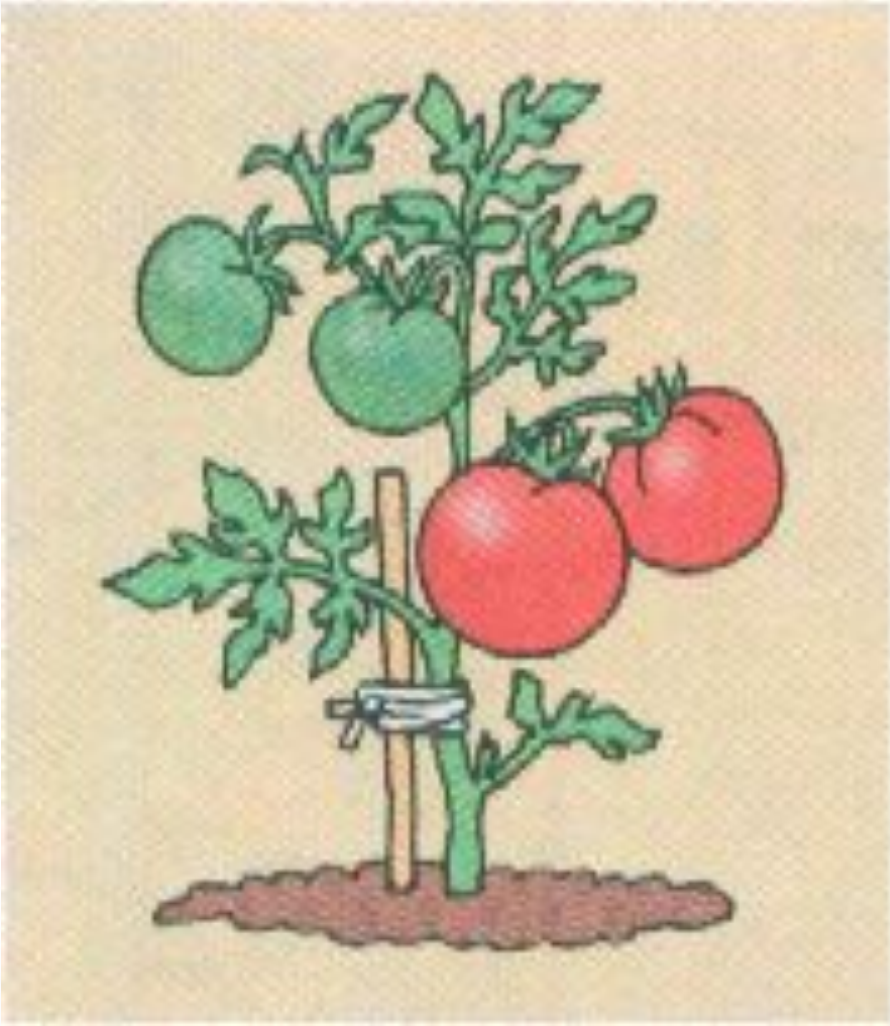

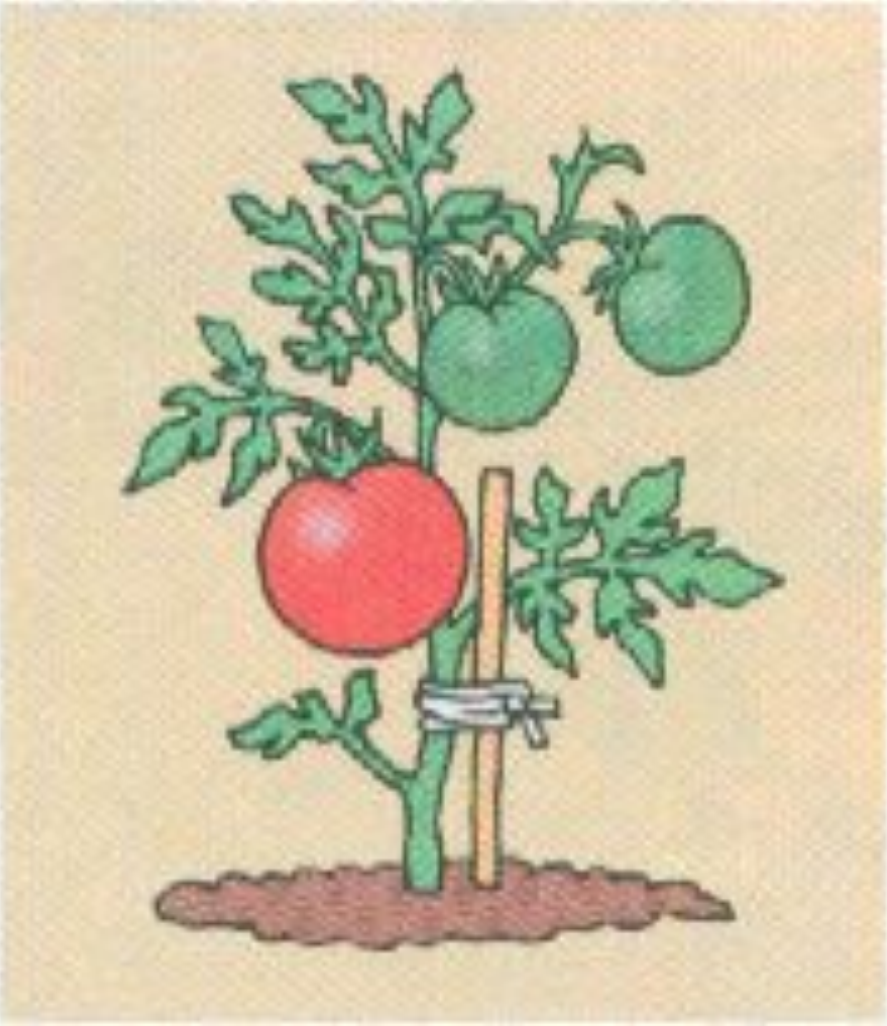

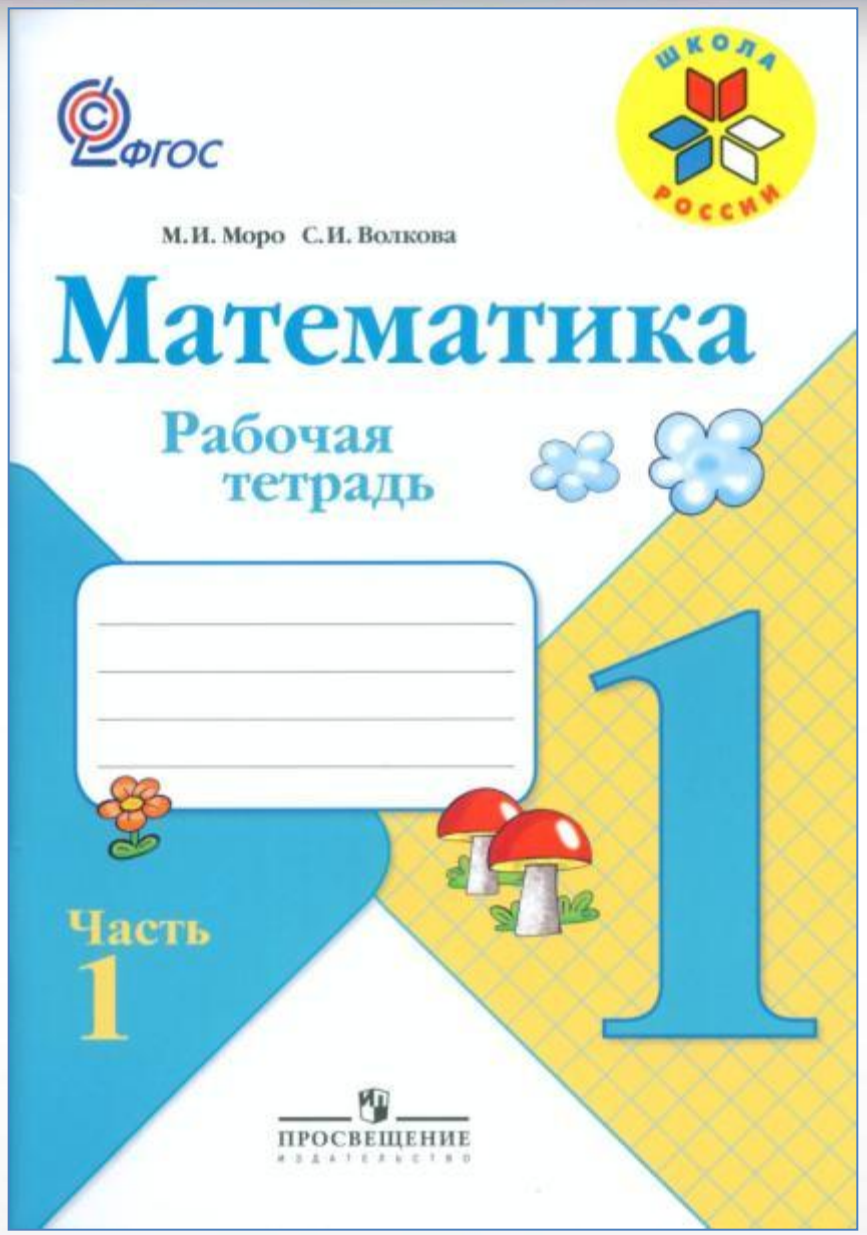
ФГОС
ШКОЛА РОССИИ
М.И. Моро С.И. Волкова
Математика
Рабочая тетрадь
Часть 1
1
ПРОСВЕЩЕНИЕ
ИЗДАТЕЛЬСТВО

Стр. 8

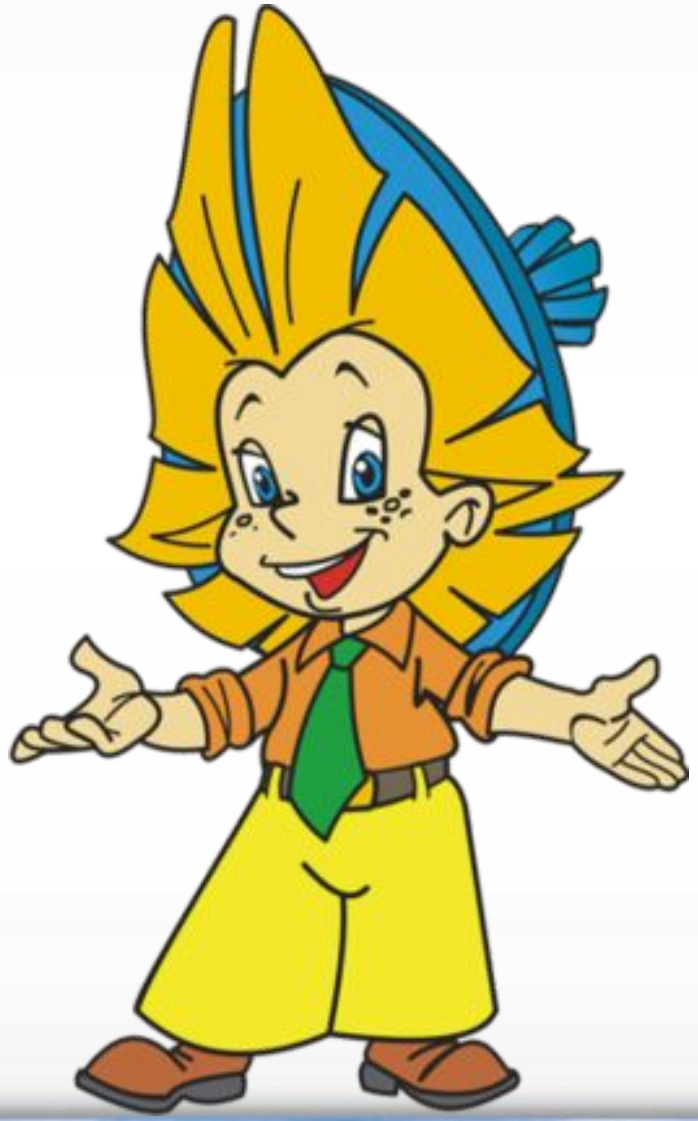

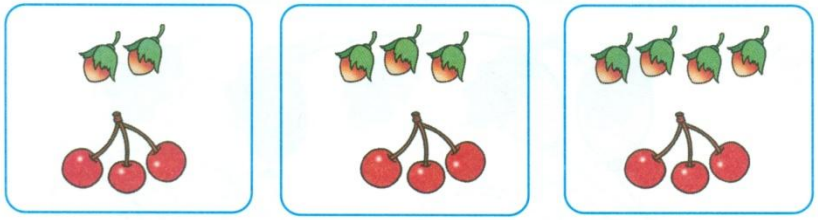

- Не считая, определи, чего больше: орехов или вишен. Соедини рисунок и рамку с правильным ответом.

Орехов больше, чем вишен	Орехов меньше, чем вишен	Орехов и вишен поровну

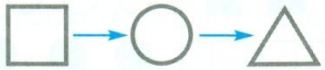

- Проследи, что меняется. Раскрась так, чтобы с каждым шагом менялся ещё и цвет.

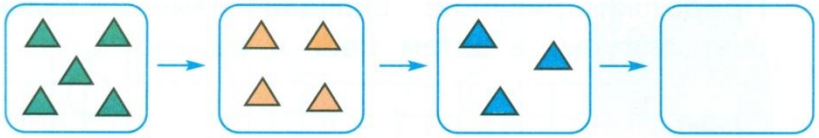

- Проследи, что меняется при переходе от одного рисунка к другому, и нарисуй фигуры в последней рамке.

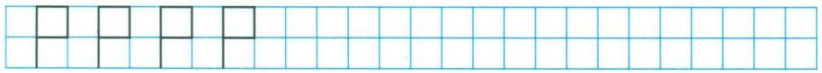

- Нарисуй столько же флажков, сколько нарисовано, но так, чтобы они были повёрнуты в другую сторону.

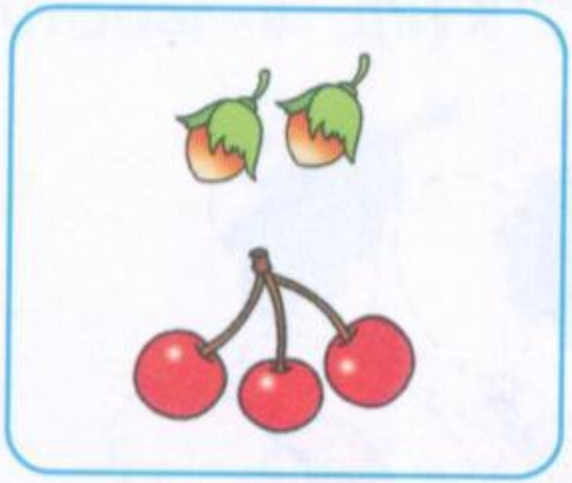

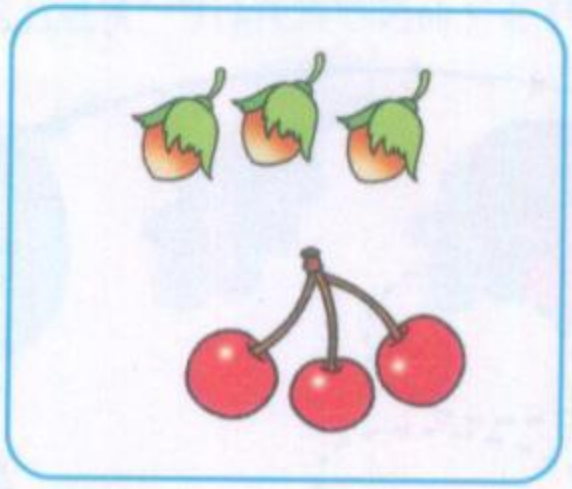

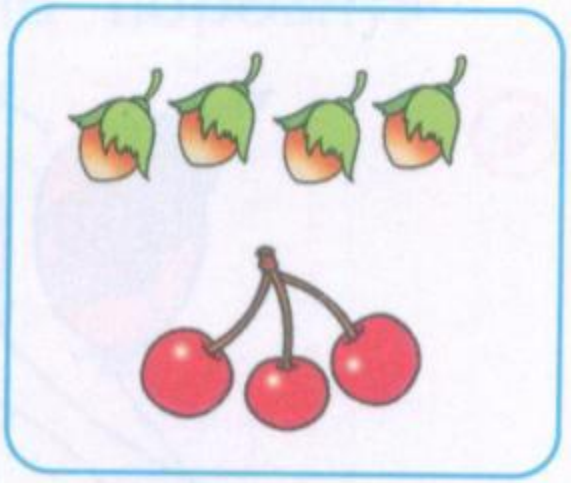

Не считая, определи, чего больше: орехов или вишен. Соедини рисунок и рамку с правильным ответом.

Орехов больше, чем вишен

Орехов меньше, чем вишен

Орехов и вишен поровну