1 класс. Математика

Знаки «>» (больше), «<» (меньше), «=» (равно)

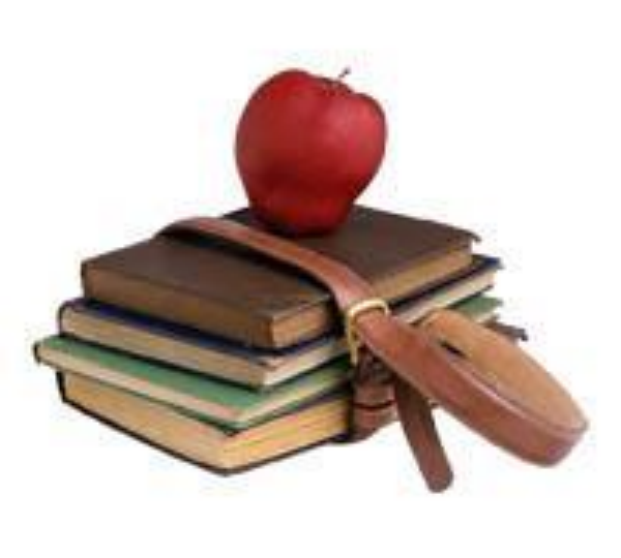

Разминка

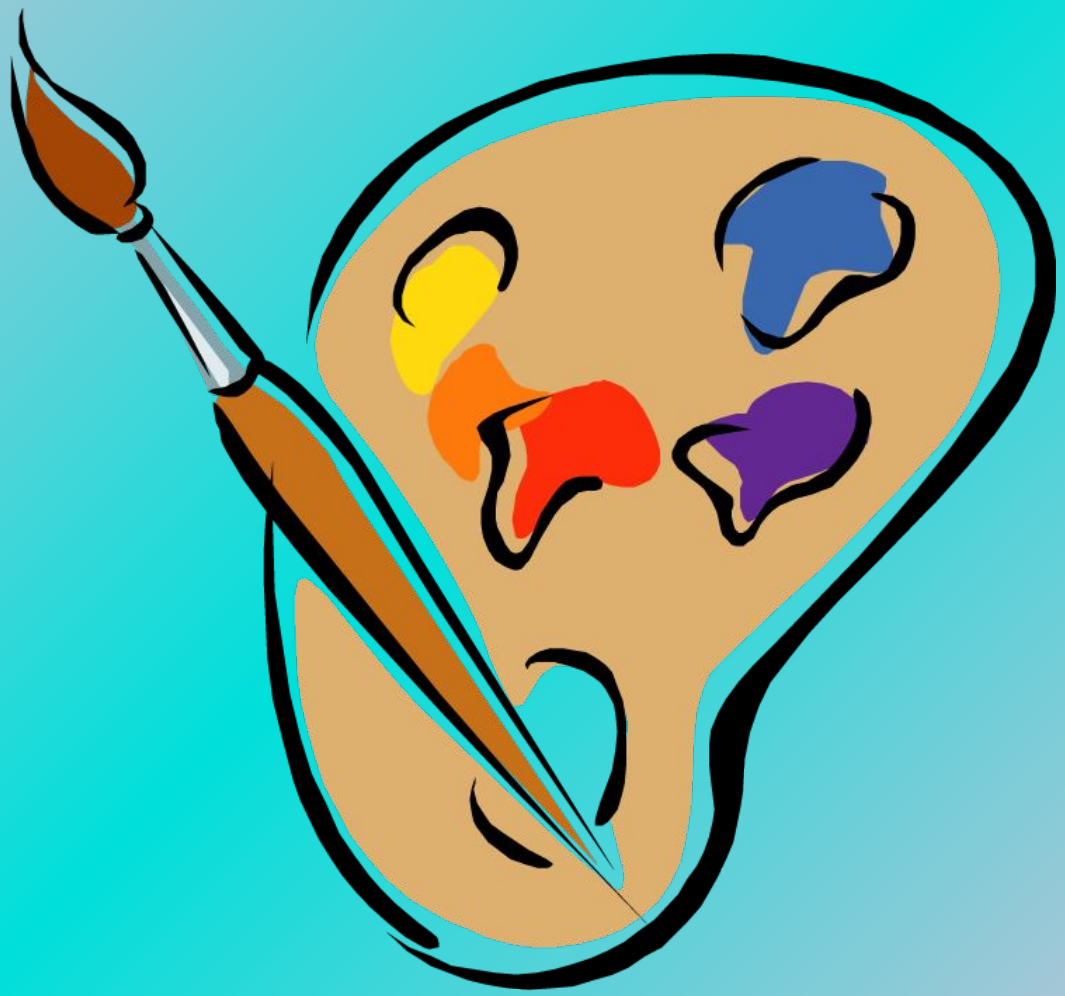

- Назови четыре различных цвета.

Разминка

Кого Колобок встретил вторым?

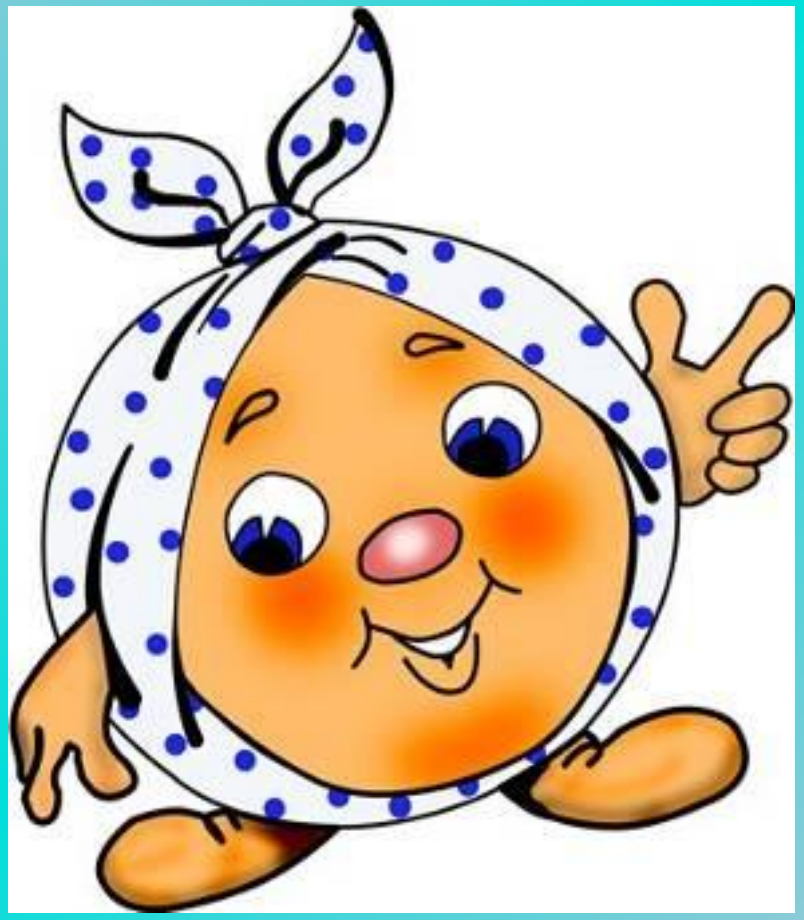

Разминка

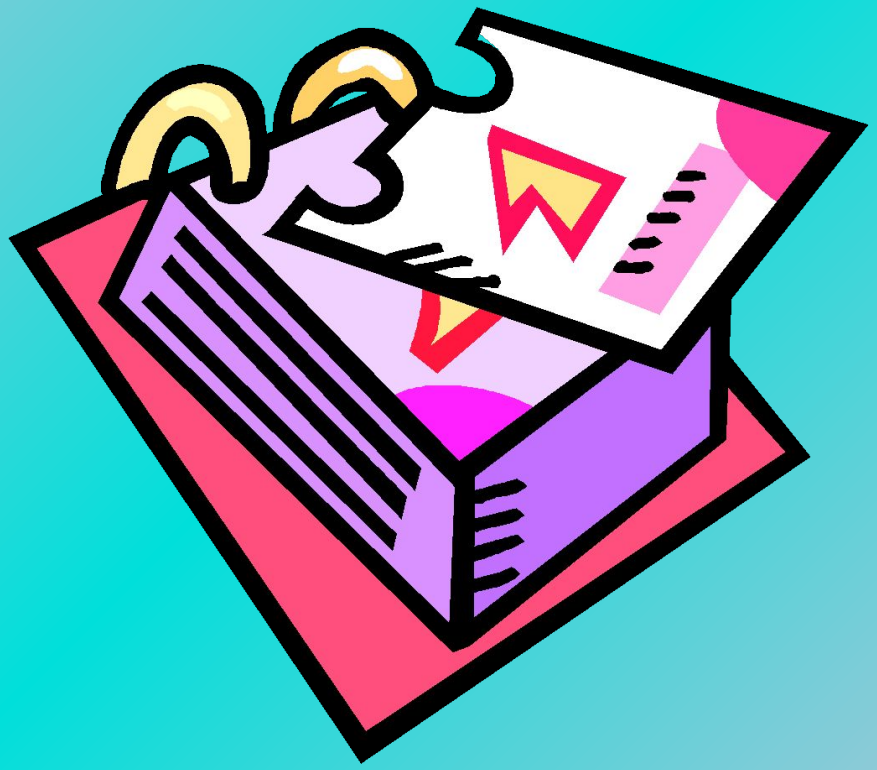

- Сколько дней в неделе?

Разминка

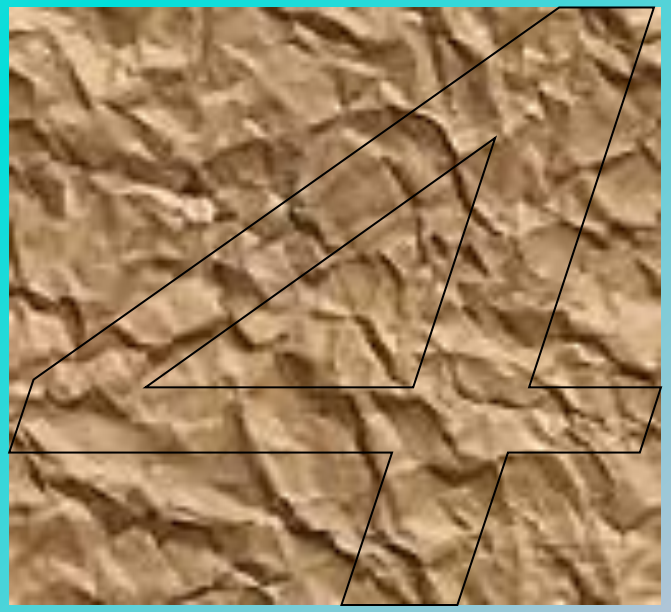

- Какие цифры находятся рядом с цифрой 4?

Разминка

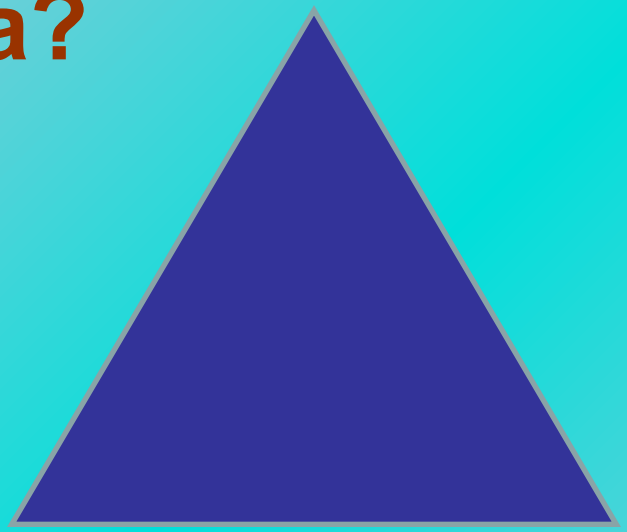

- Как называется фигура, имеющая три угла?

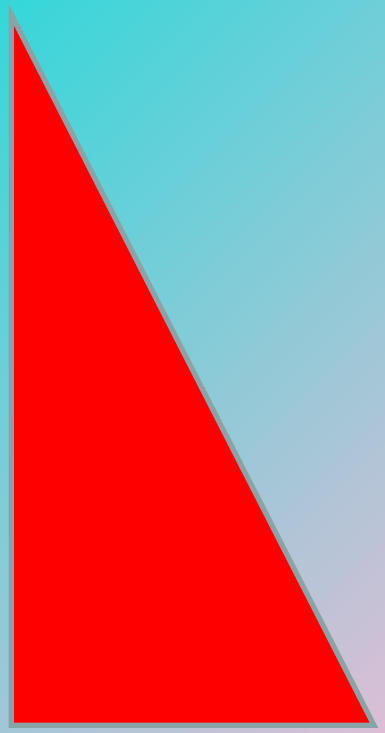

2 ■ 3 = 5

5 ■ 1 = 4

3 + ■ = 5

4 ■ 2 = 2

5 − ■ = 4

1 + ■ = 4

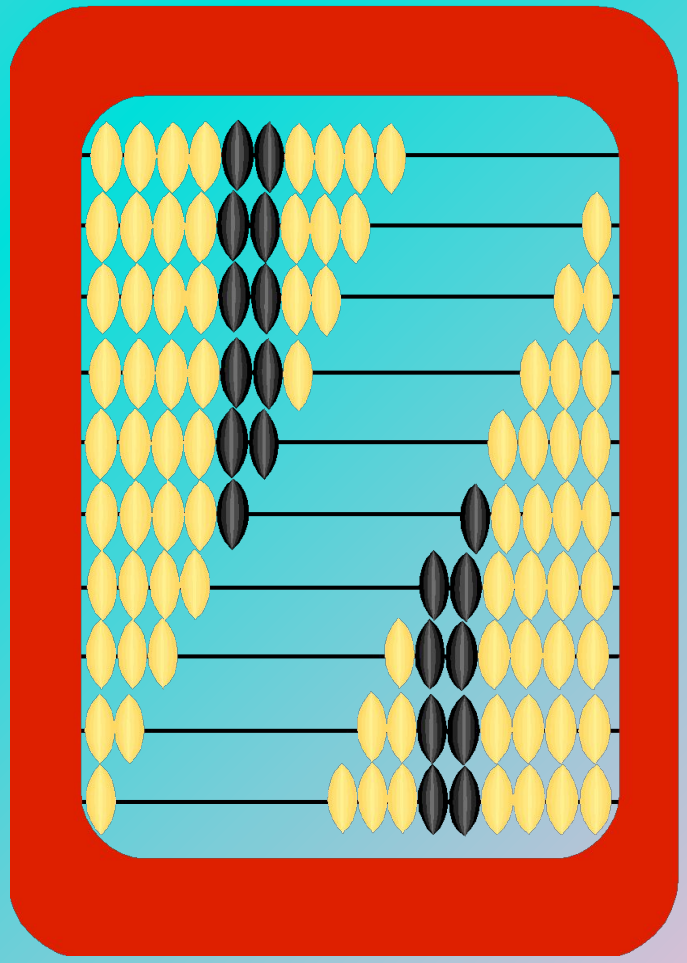

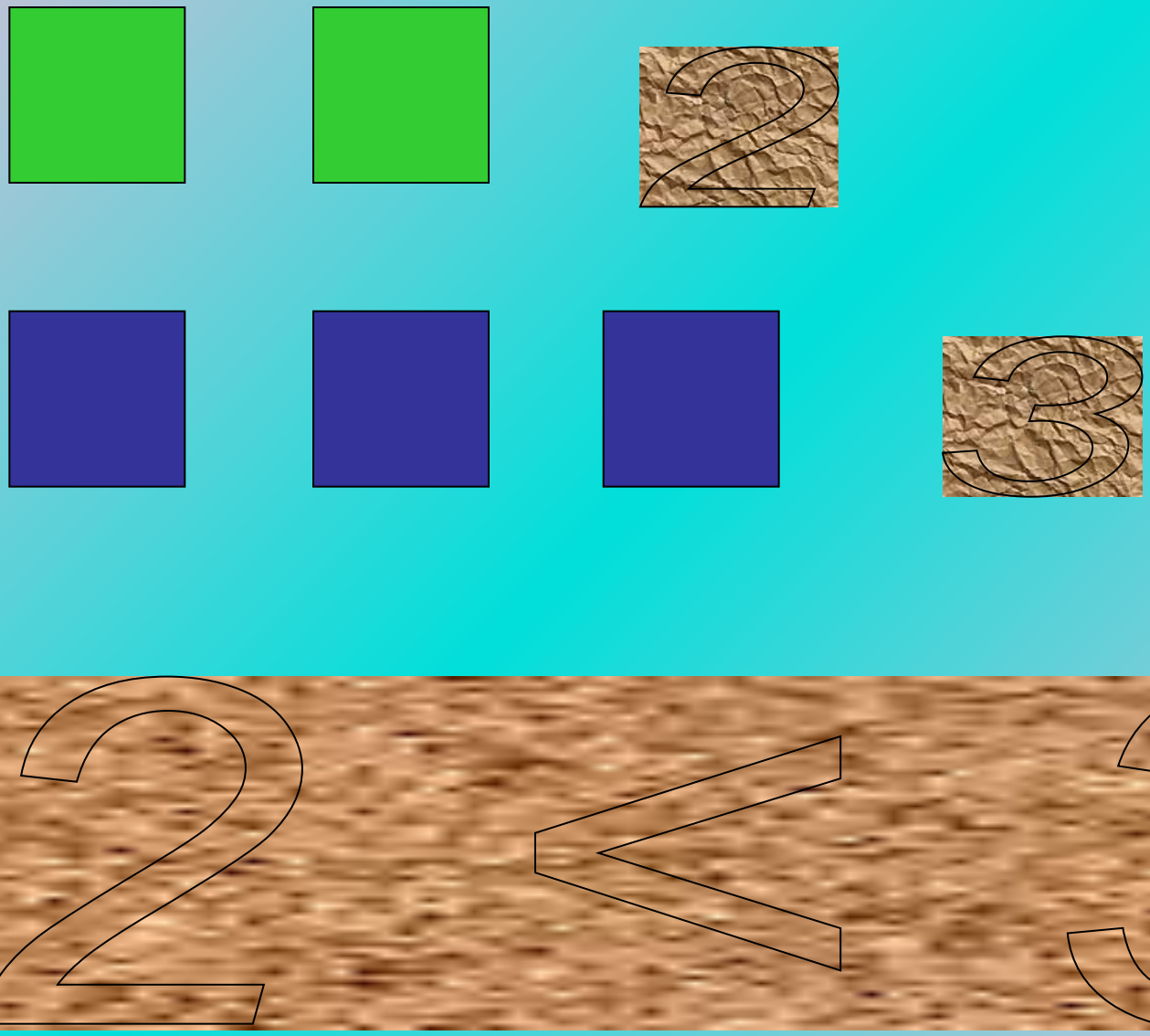
2
3
2 < 3

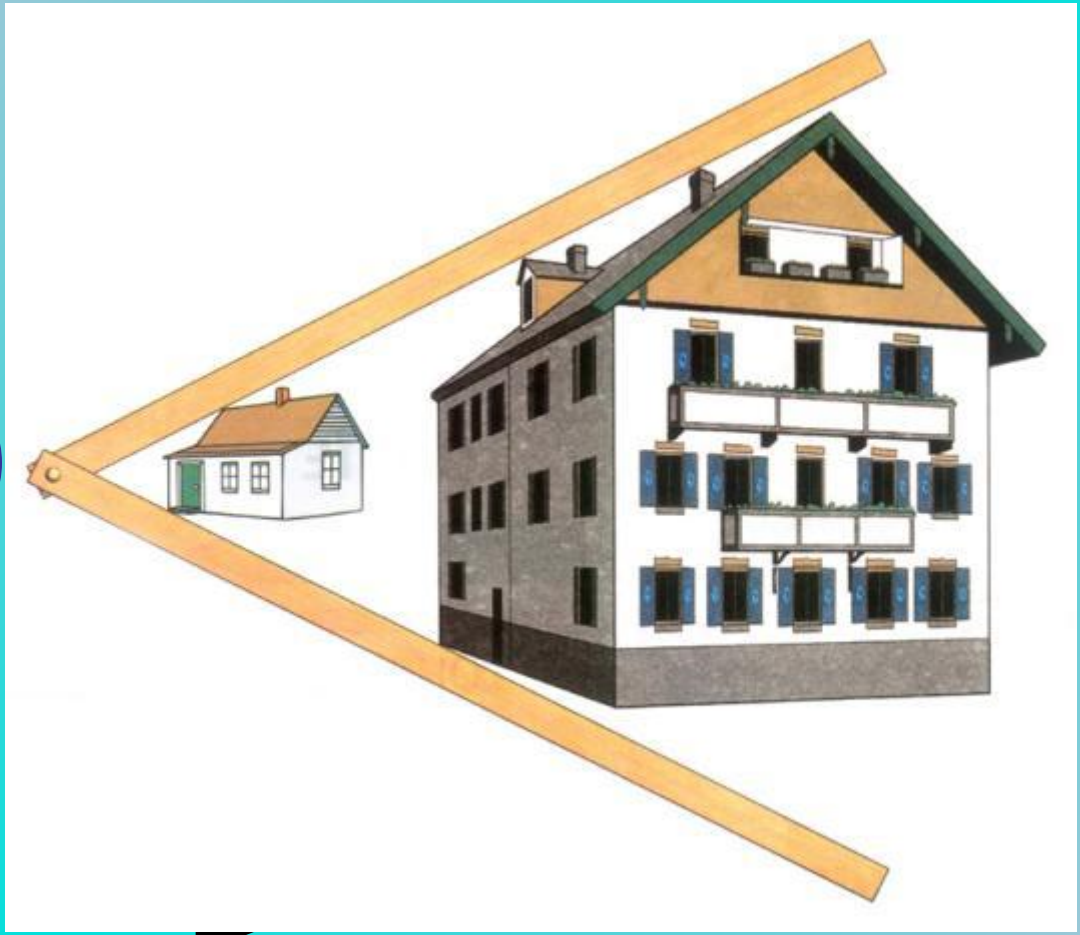

Знак « < » - меньше

МЕНЬШЕ

2

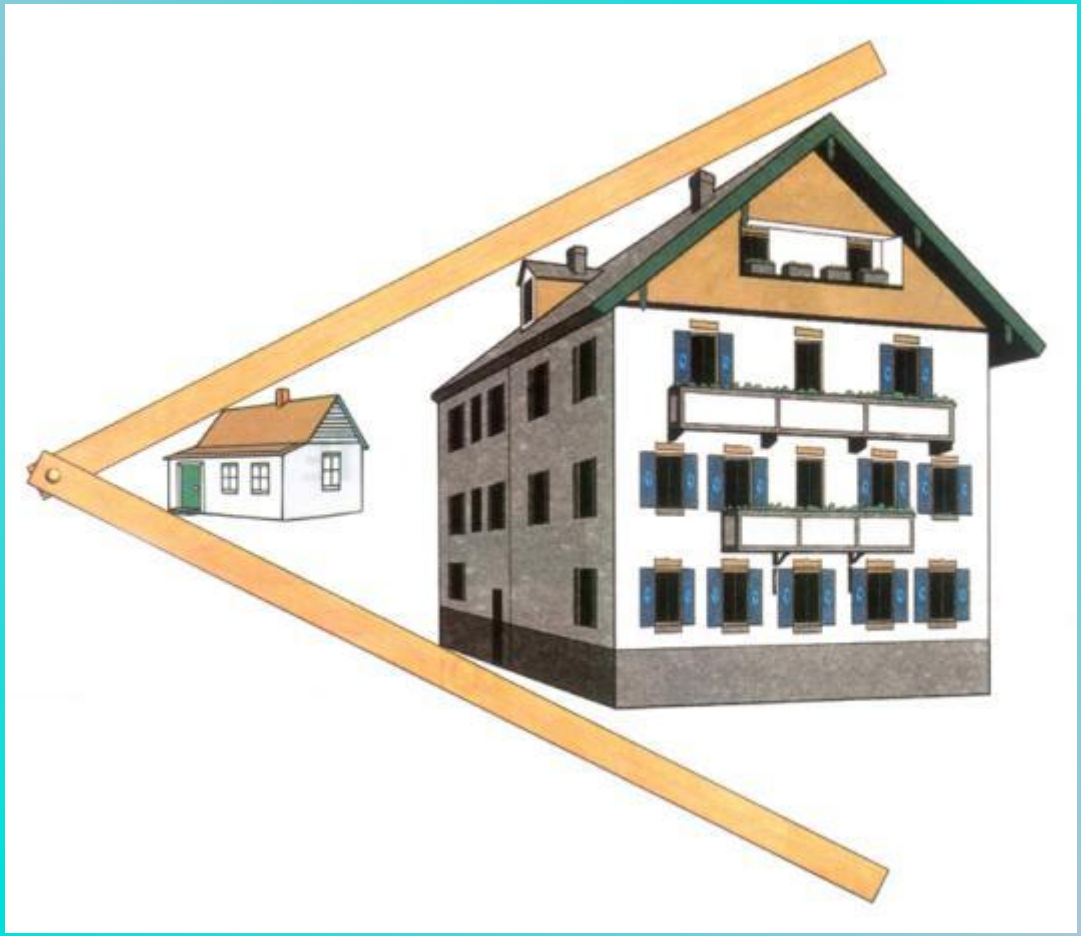

5

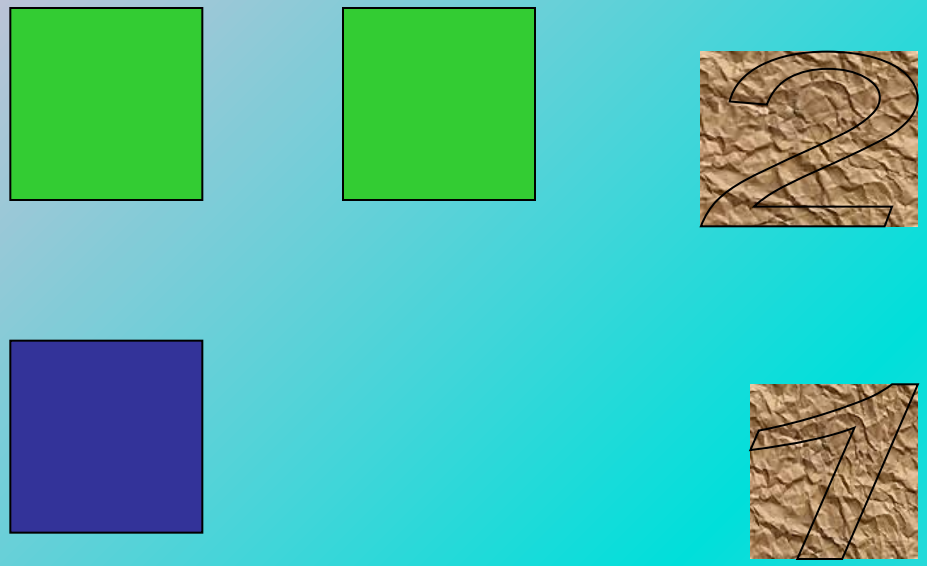

$$2 > 1$$

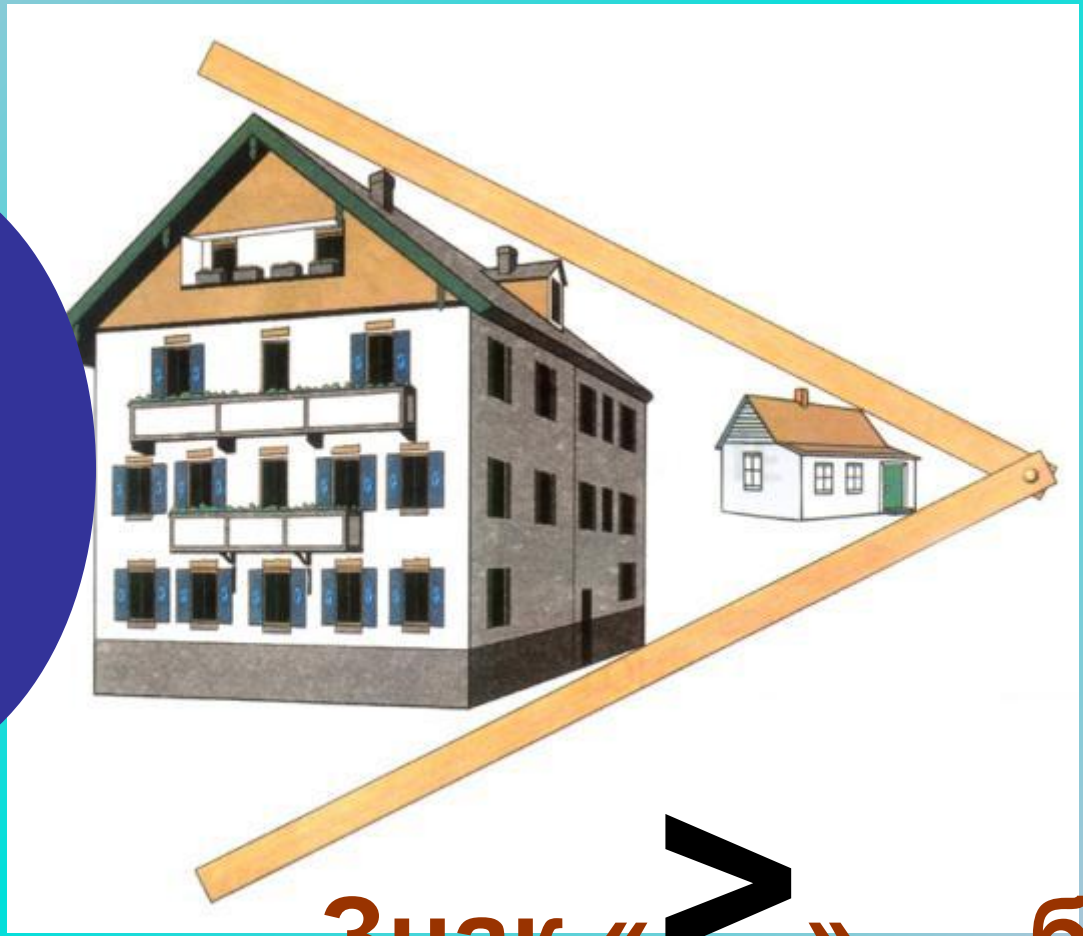

Знак « > » — больше.

БОЛЬШЕ

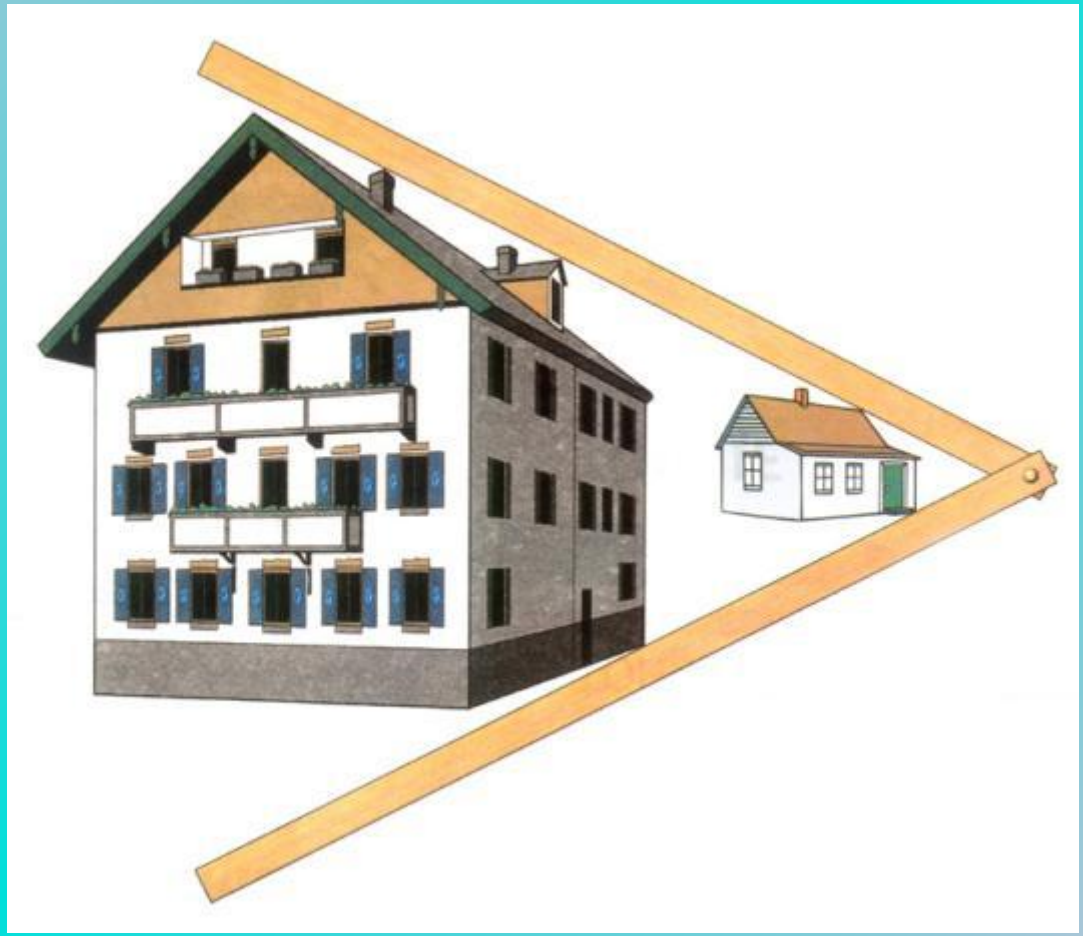

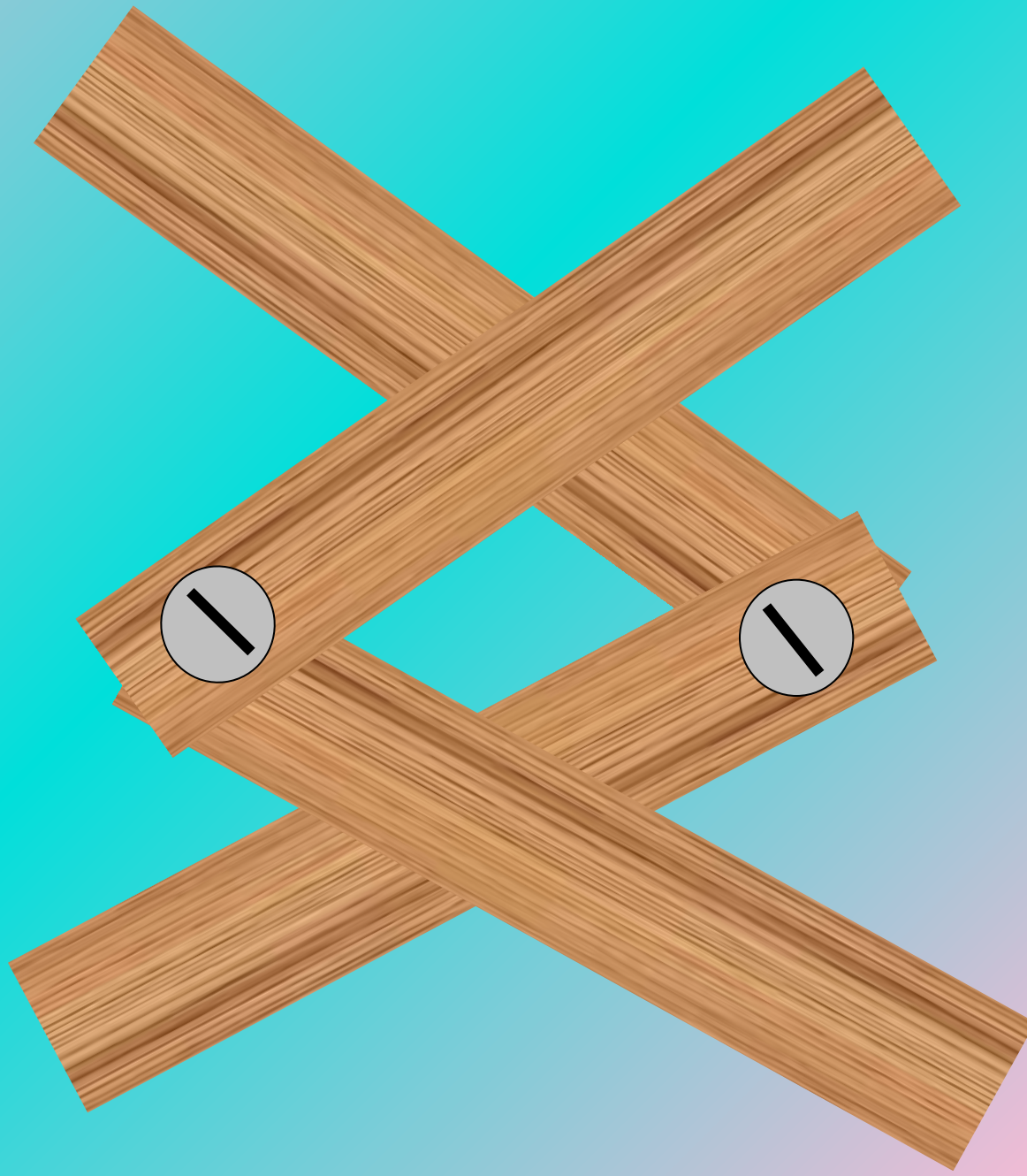

Знак ставится так, чтобы большее число находилось с той стороны, где расстояние между концами больше.

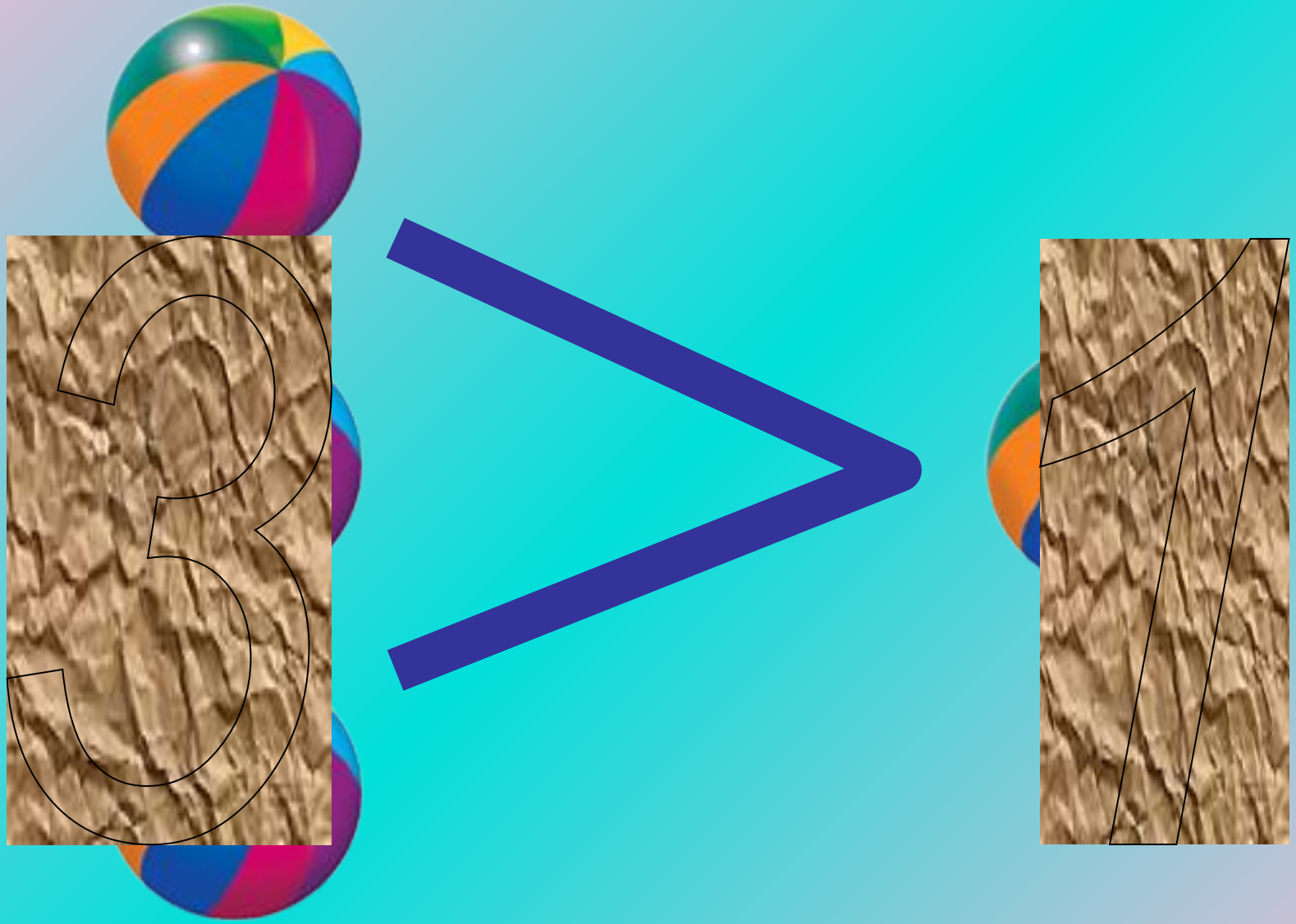
3
>
1

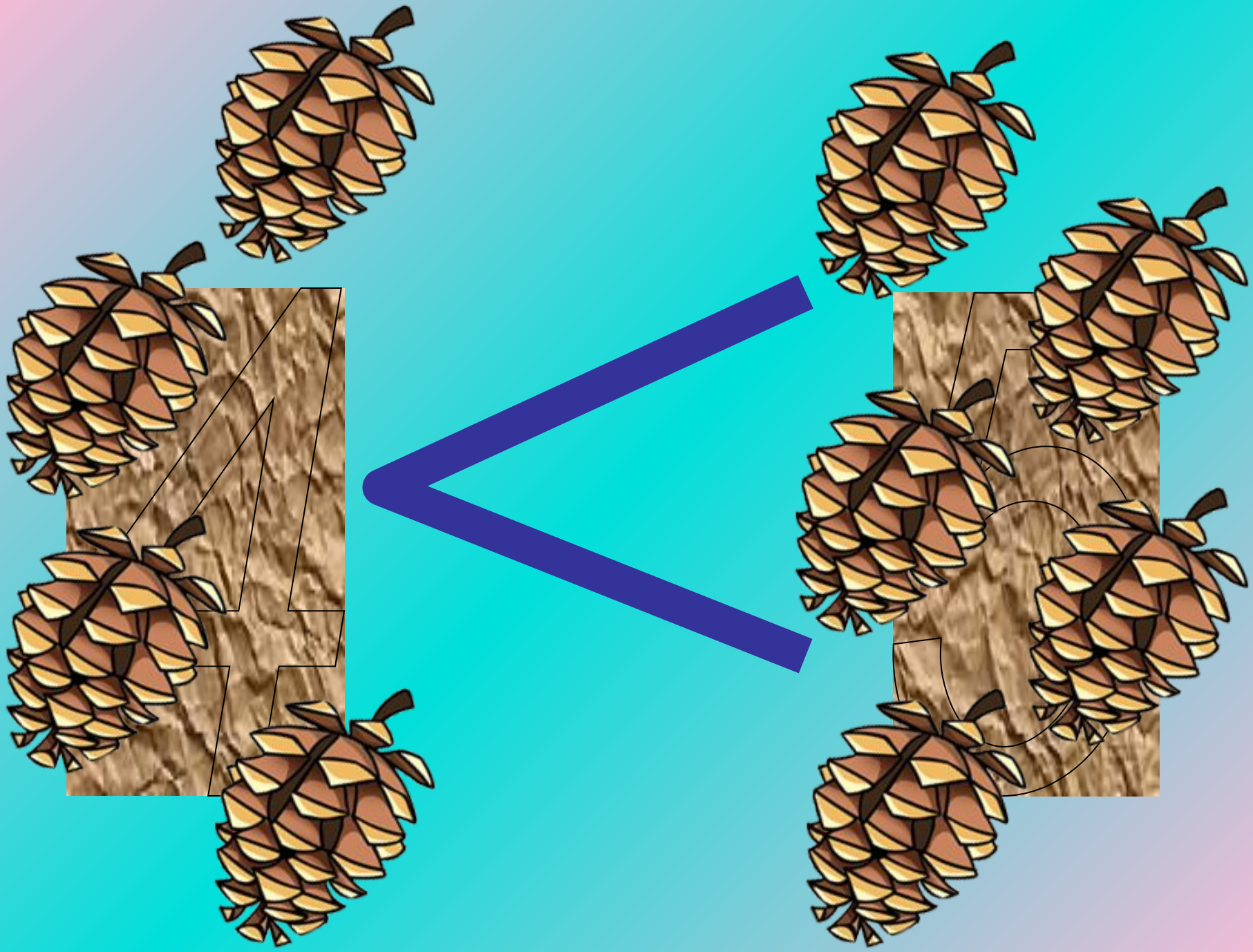

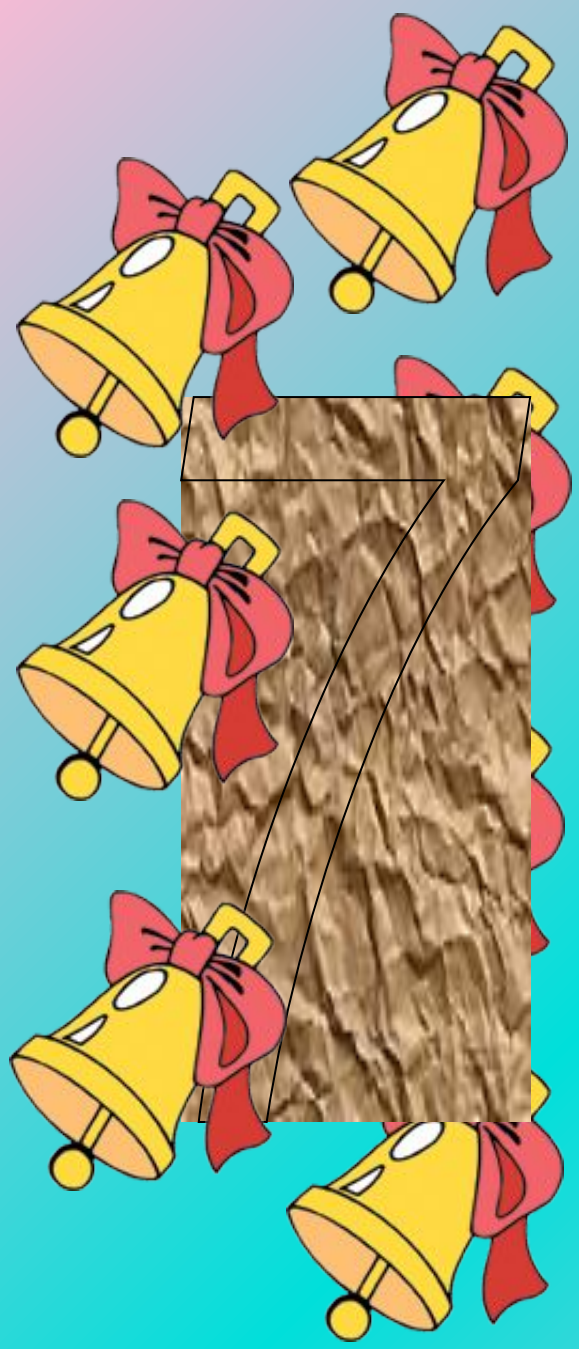

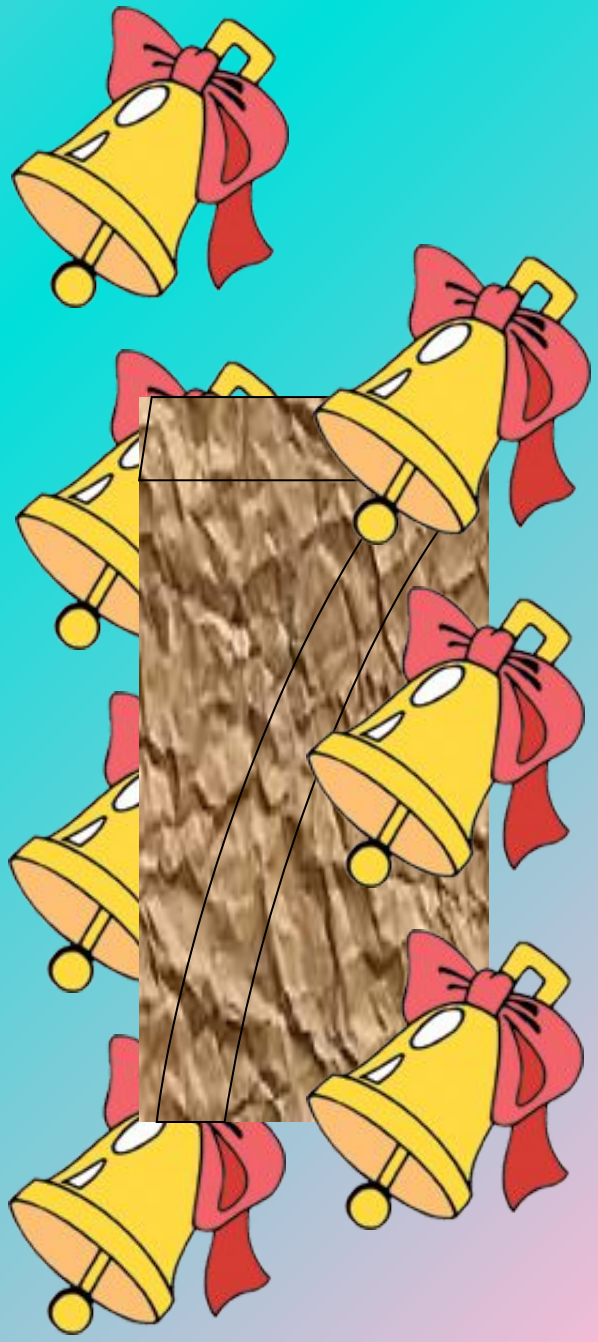

> < =

Узнаем, какими знаками в математике обозначают слова: *больше, меньше, равно.*
Будем учиться использовать эти знаки в записях.

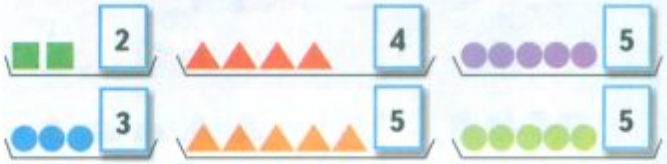

3 > 2
2 < 3

5 > 4
4 < 5

5 = 5

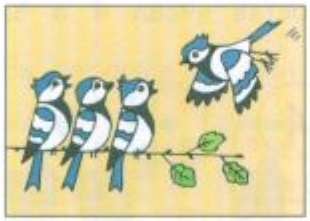

3 + 1 = 4
4 > 3

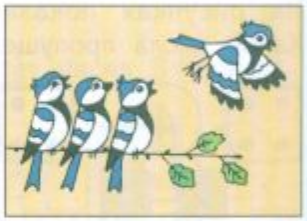

4 − 1 = 3
3 < 4

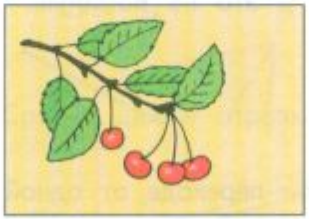

□ + □ = □
□ > □

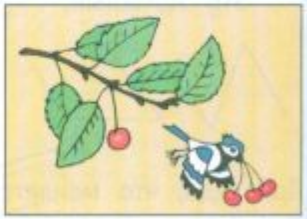

□ − □ = □
□ < □

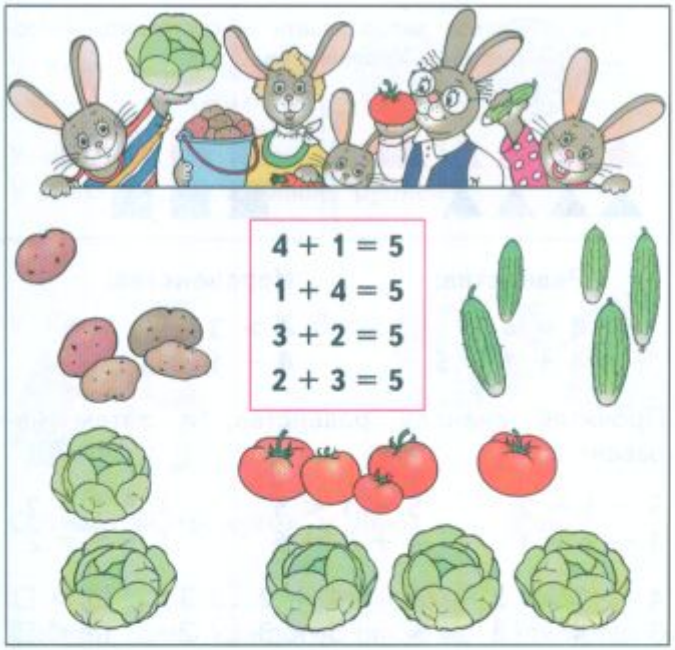

Рассмотри рисунок и определи, можно ли из всех этих отдельных колец собрать обе пирамидки.

Расскажи по таблице, как можно получить число 5.

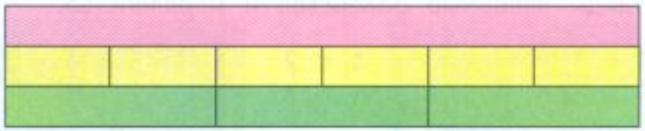

Сколько жёлтых полосок нужно положить одну за другой, чтобы они полностью накрыли всю розовую полоску? А сколько зелёных? Получили разные ответы. Объясни почему.

Прочитай записи.

3 < 4
5 > 2

2 > 1
2 < 3

4 < 5
5 = 5

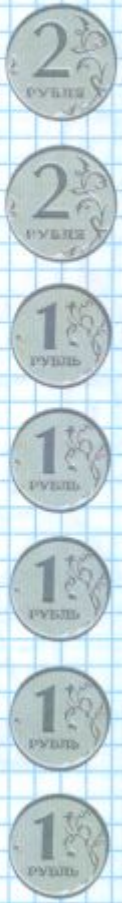

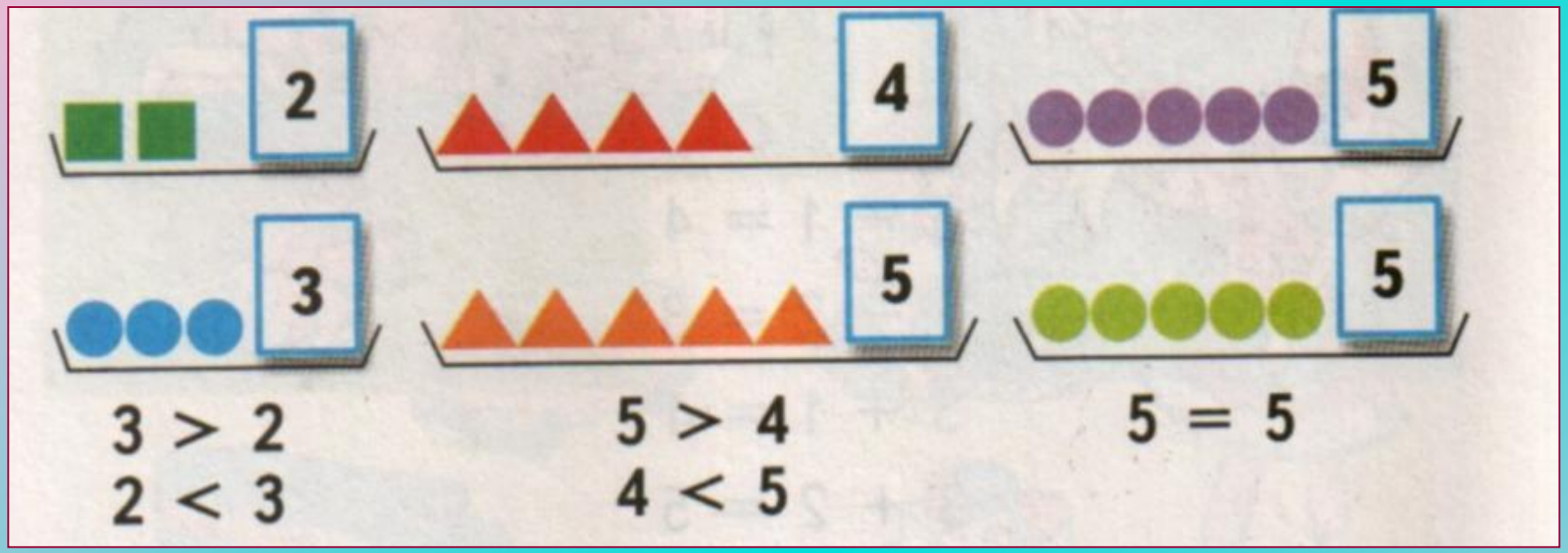

КАК НАБРАТЬ МОНЕТАМИ 5 Р.?

2
4
5
3
5
5
3 > 2
2 < 3
5 > 4
4 < 5
5 = 5

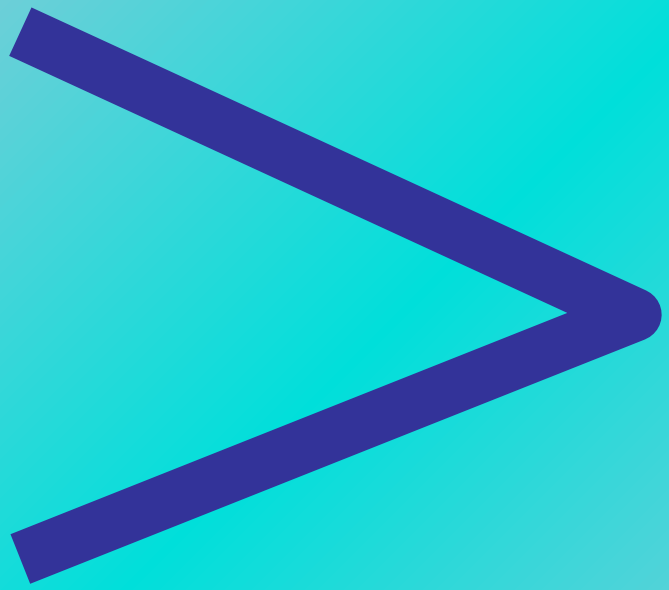

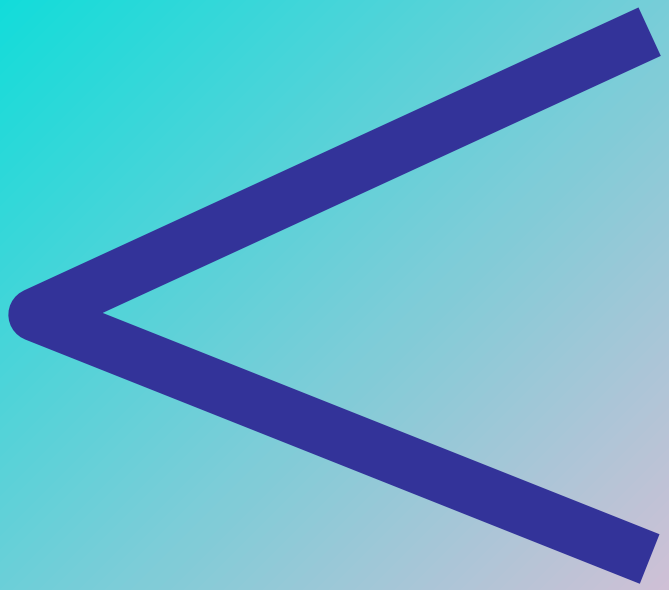

Физкультминутка.

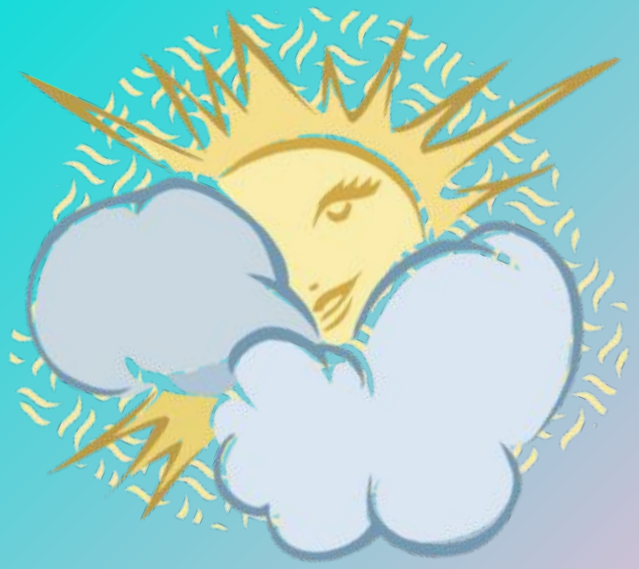

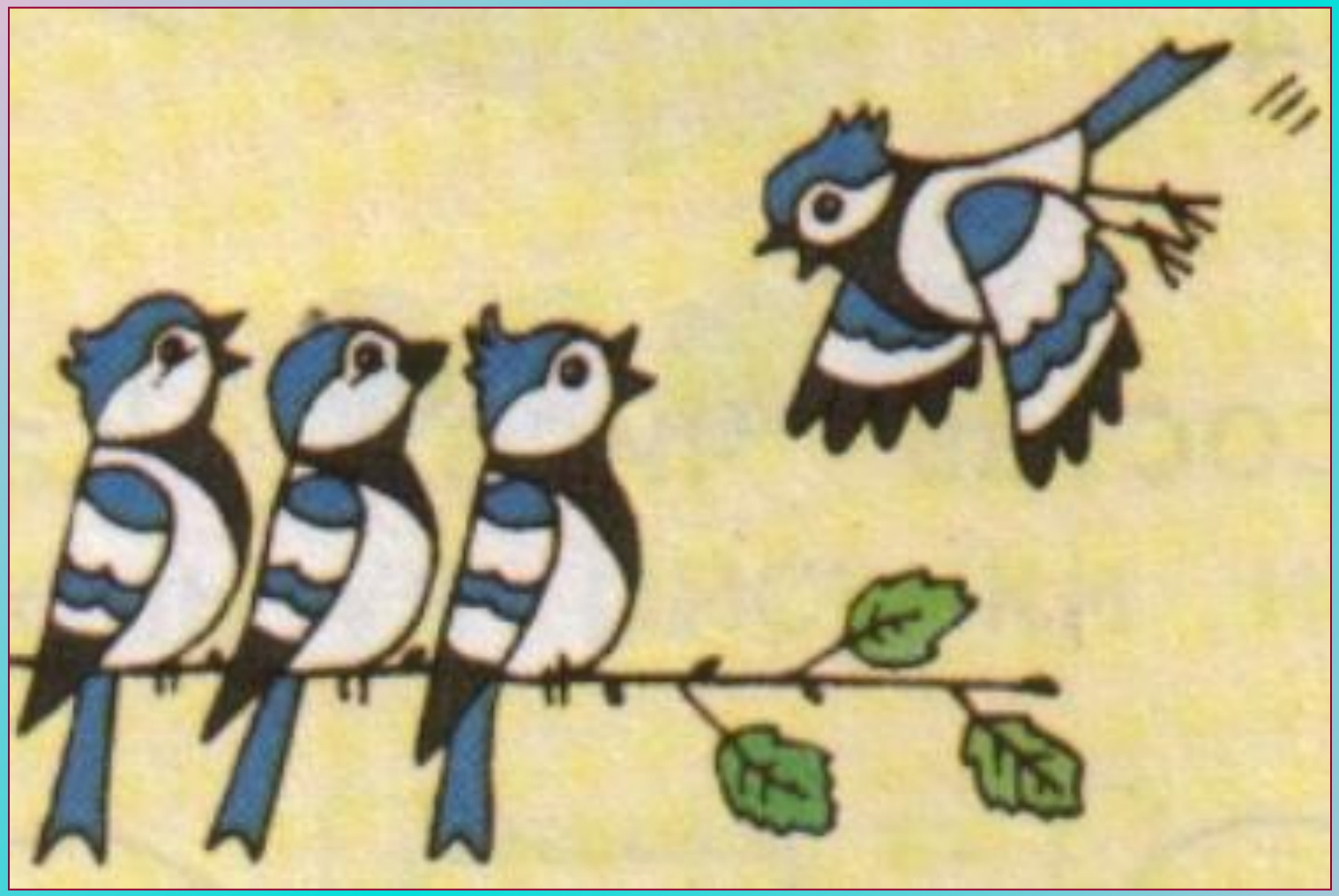

- Солнце глянуло в кроватку...
- Раз, два, три, четыре, пять.
- Все мы делаем зарядку,
- Надо нам присесть и встать.
- Руки вытянуть пошире,
- Раз, два, три, четыре, пять.
- Наклониться - три, четыре,
- И на месте поскакать.
- На носок, потом на пятку.
- Все мы делаем зарядку.

$3 + 1 = 4$

$3 < 4$

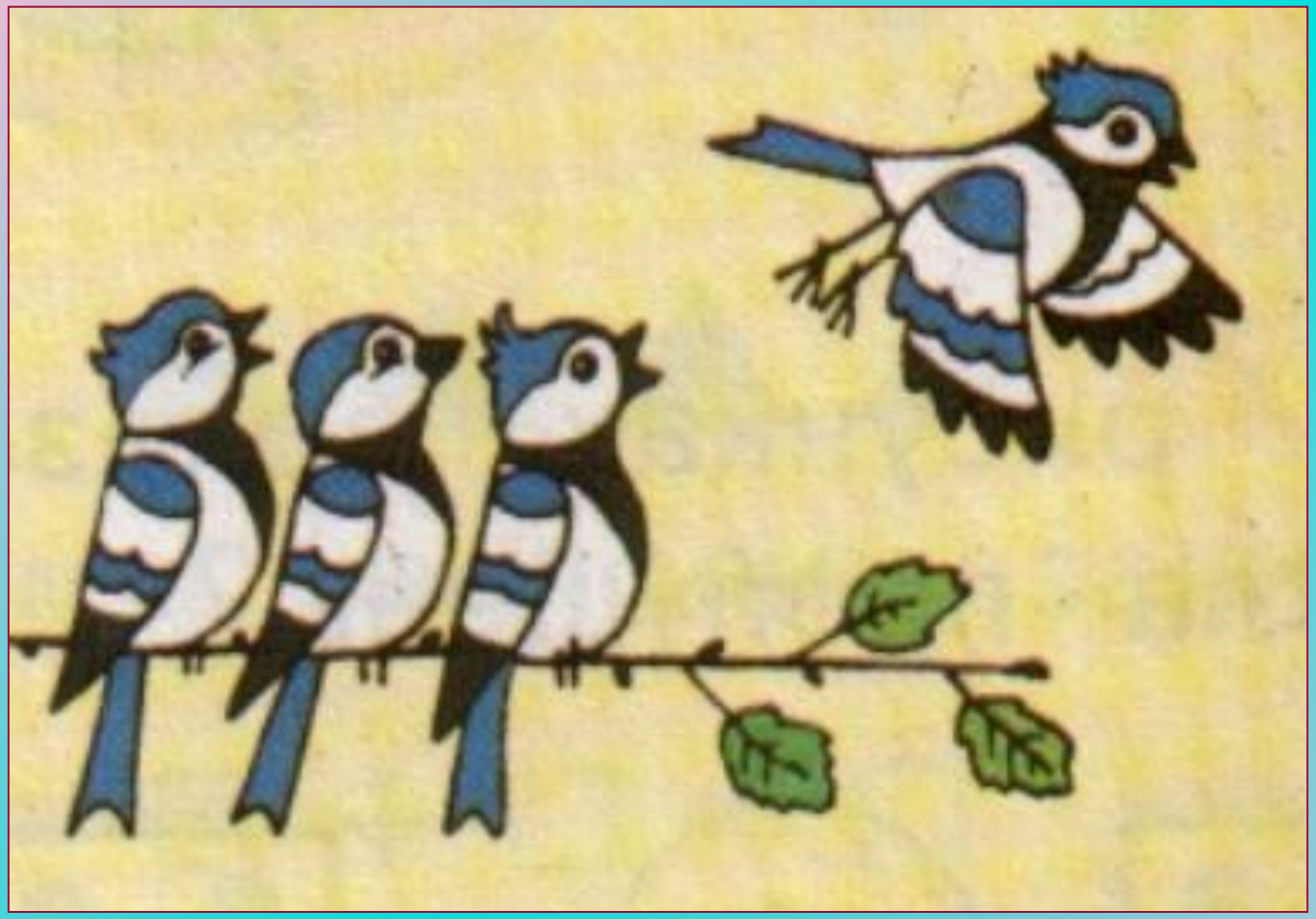

$4 - 1 = 3$

$4 > 3$

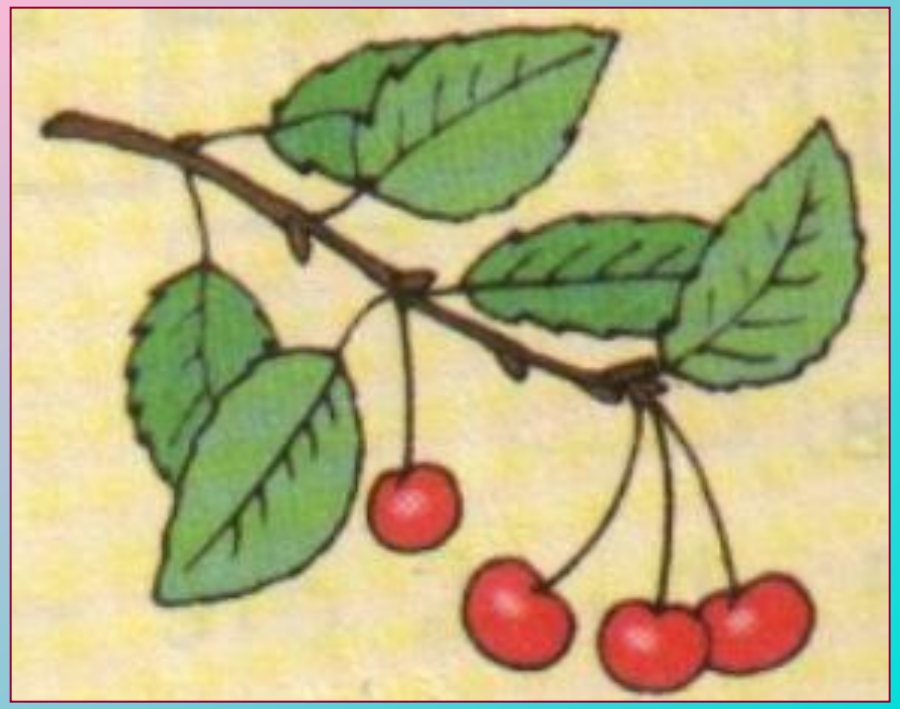

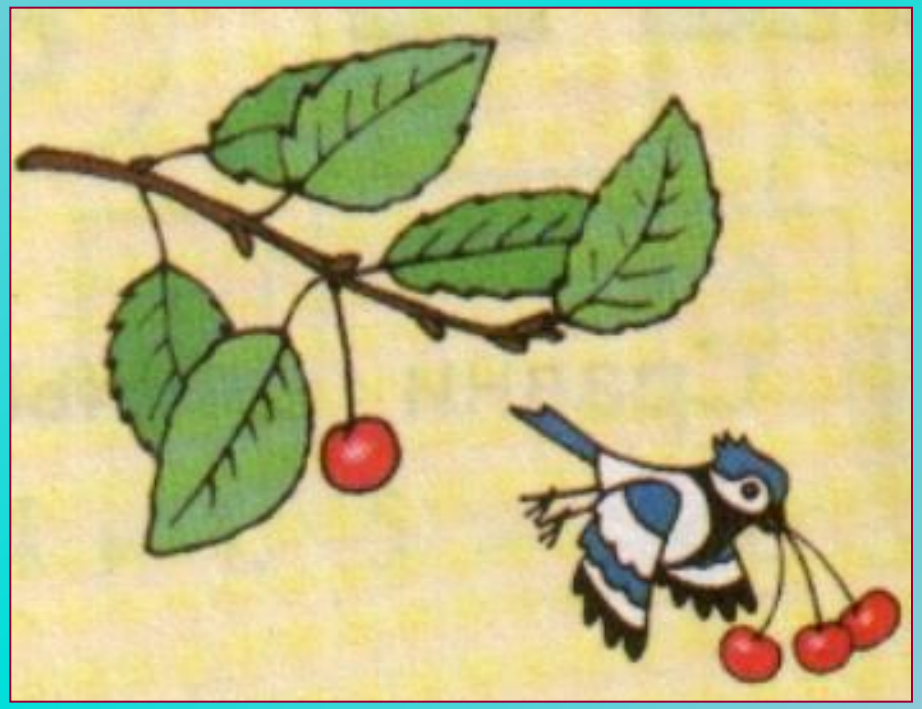

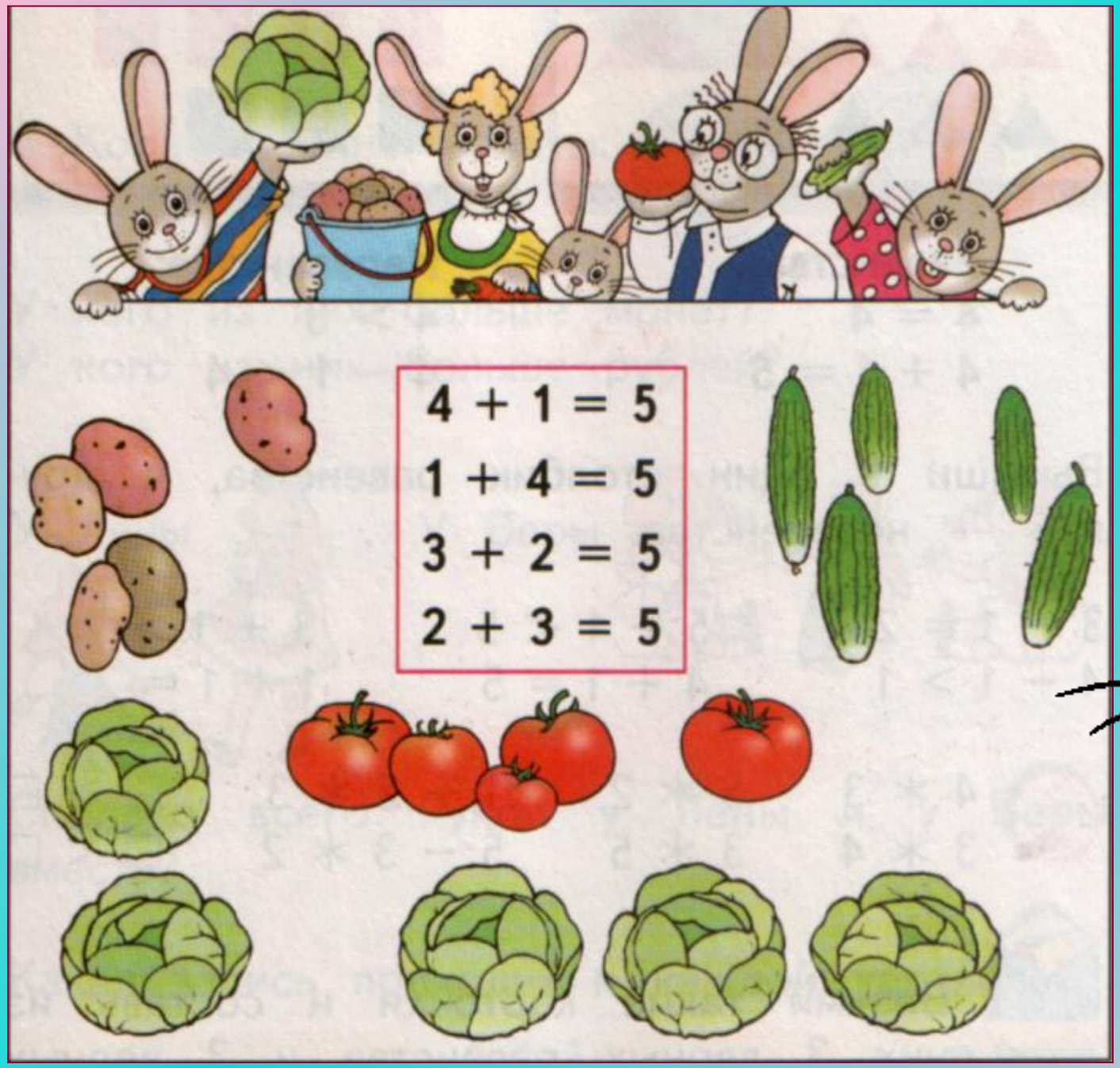

$3 + 1 = 4$

$3 < 4$

$4 – 3 = 1$

$4 > 3$

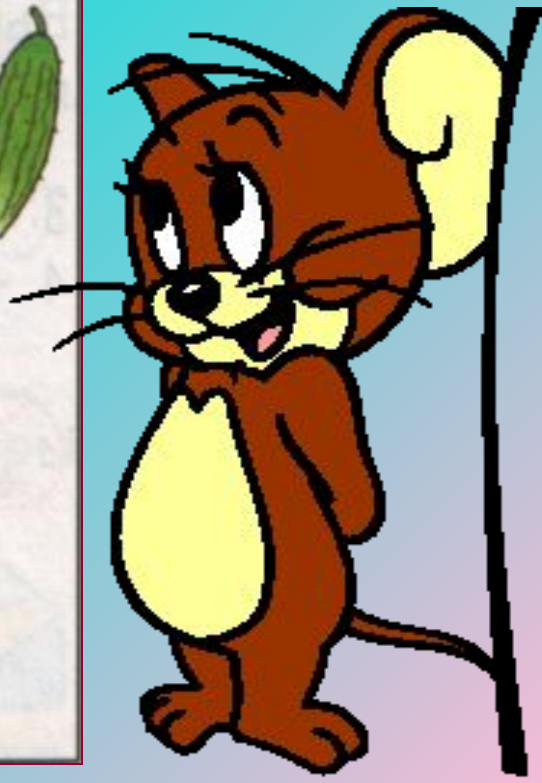

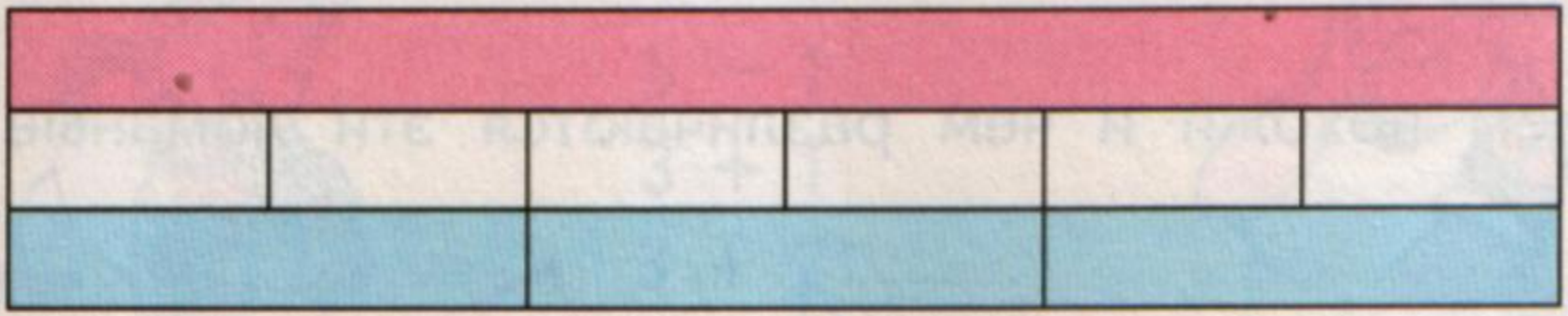

4 + 1 = 5
1 + 4 = 5
3 + 2 = 5
2 + 3 = 5

Сколько белых полосок нужно положить одну за другой, чтобы они полностью накрыли всю красную полоску? А сколько синих?

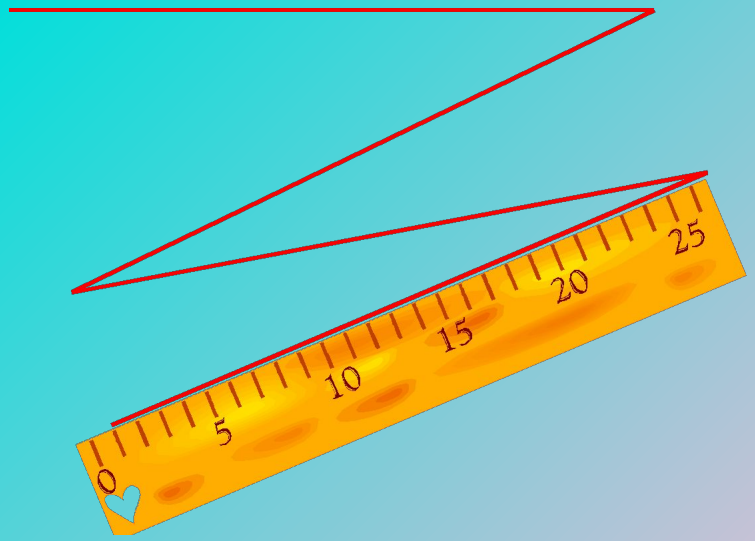

Расскажи по таблице, как можно получить число 5.

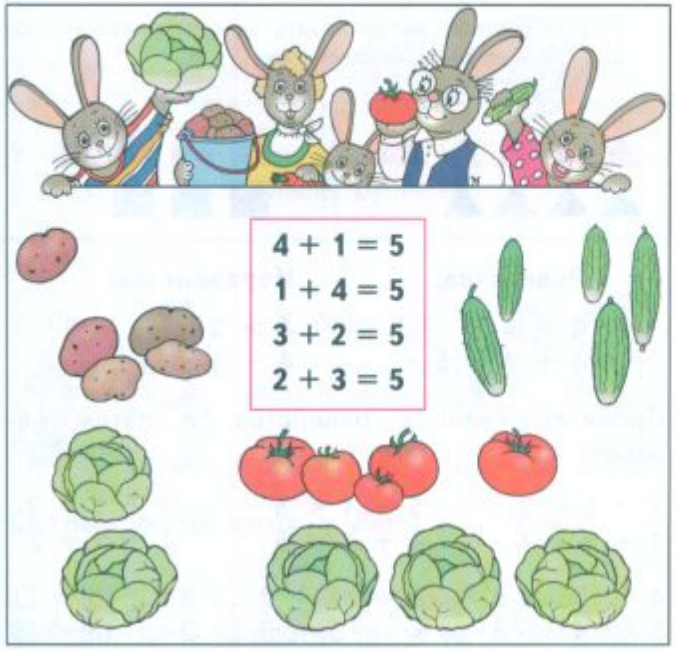

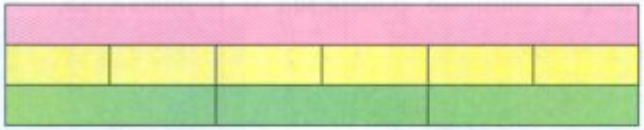

Сколько жёлтых полосок нужно положить одну за другой, чтобы они полностью накрыли всю розовую полоску? А сколько зелёных? Получили разные ответы. Объясни почему.

Прочитай записи.

3 < 4	2 > 1	4 < 5
5 > 2	2 < 3	5 = 5

КАК НАБРАТЬ МОНЕТАМИ 5 Р.?

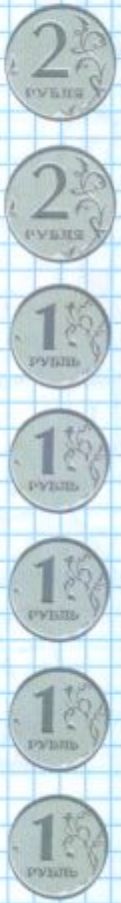

Стр. 47

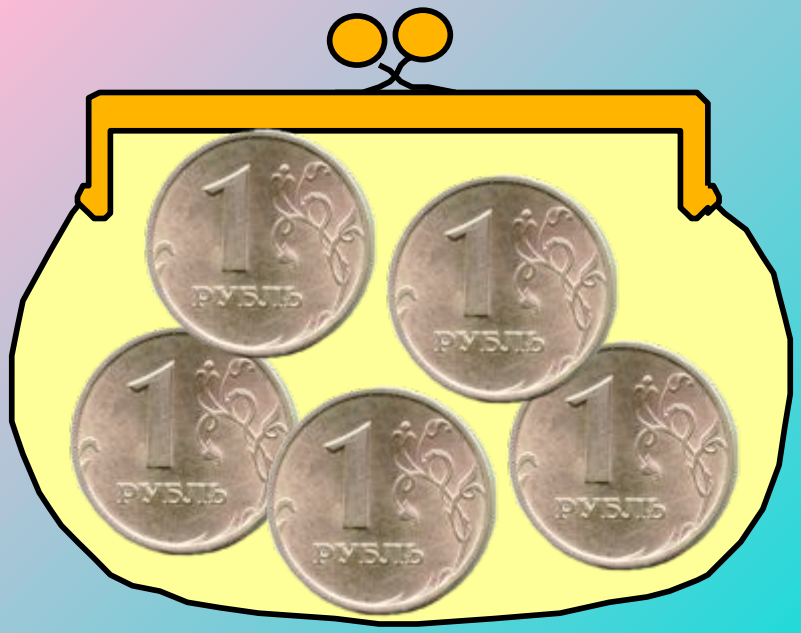
1
РУБЛЬ
1
РУБЛЬ
1
РУБЛЬ
1
РУБЛЬ
1
РУБЛЬ

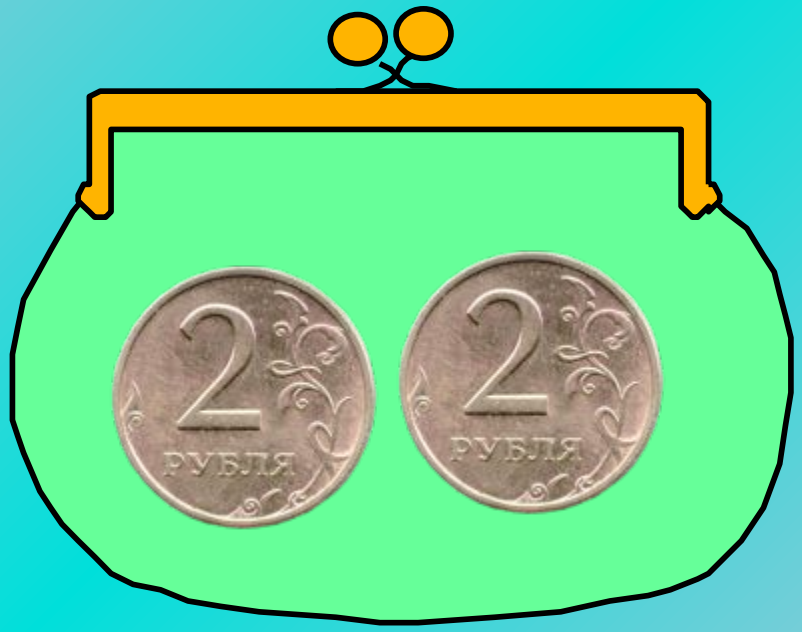
2
РУБЛЯ
2
РУБЛЯ

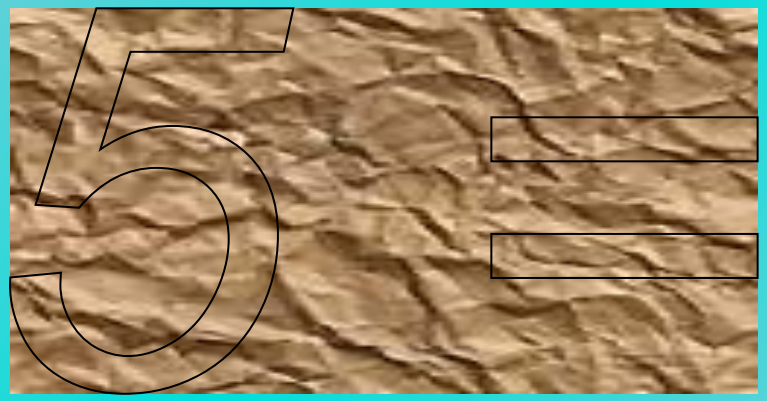
5

Разминка для глаз

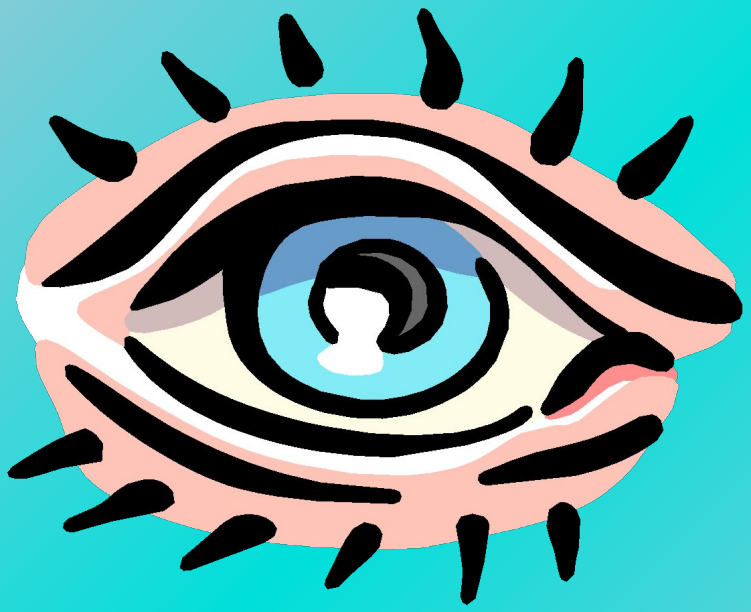

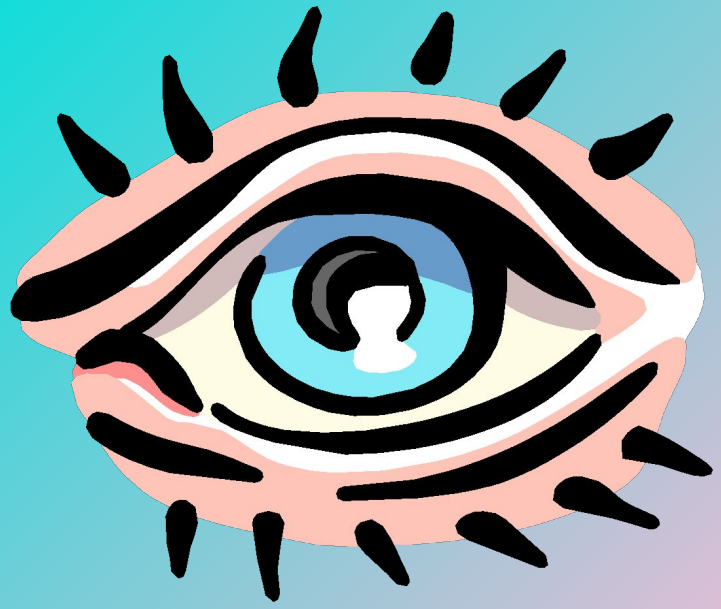

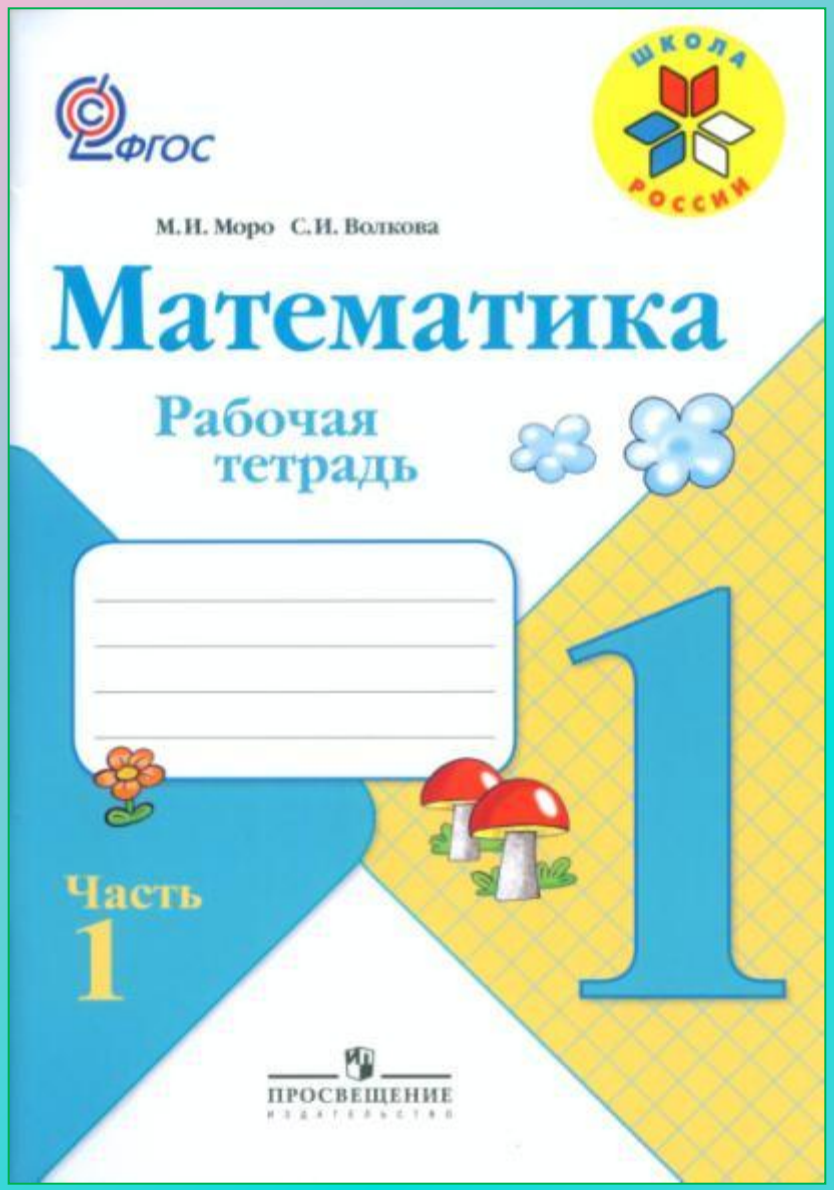

Знаки > < =

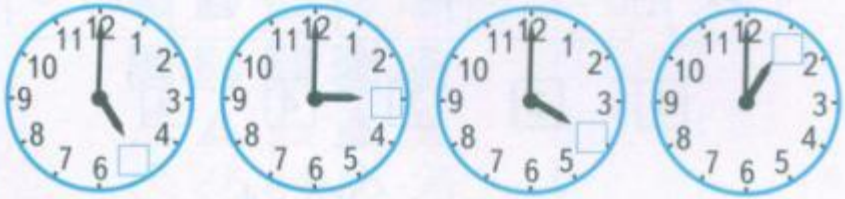

- Какое время показывают часы? Запиши нужную цифру.

- 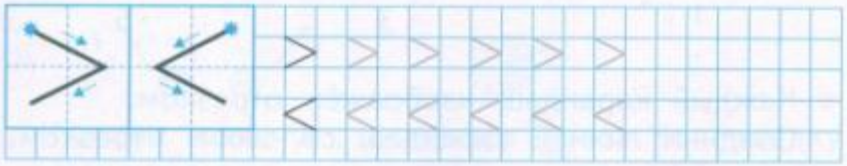

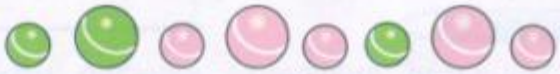

- Сколько на рисунке зелёных мячей? □
  Сколько розовых мячей? □

Каких мячей больше: зелёных или розовых?
Заполни пропуски.
Больше _____ мячей, чем _____.
Запиши это с помощью цифр и знаков >, <.

Каких мячей меньше: больших или маленьких?
Меньше _____ мячей, чем _____.
Запиши это с помощью цифр и знаков >, <.

Какое время показывают часы? Допиши нужные цифры.

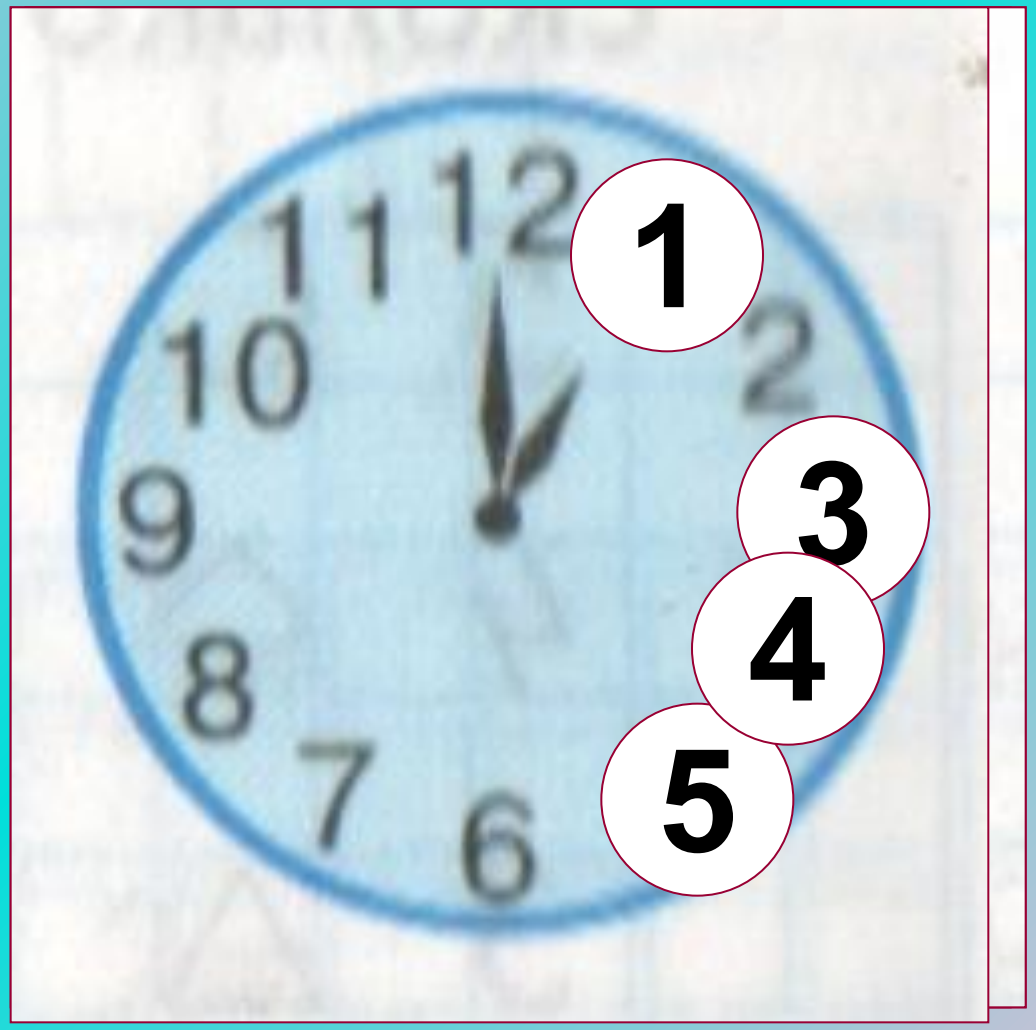

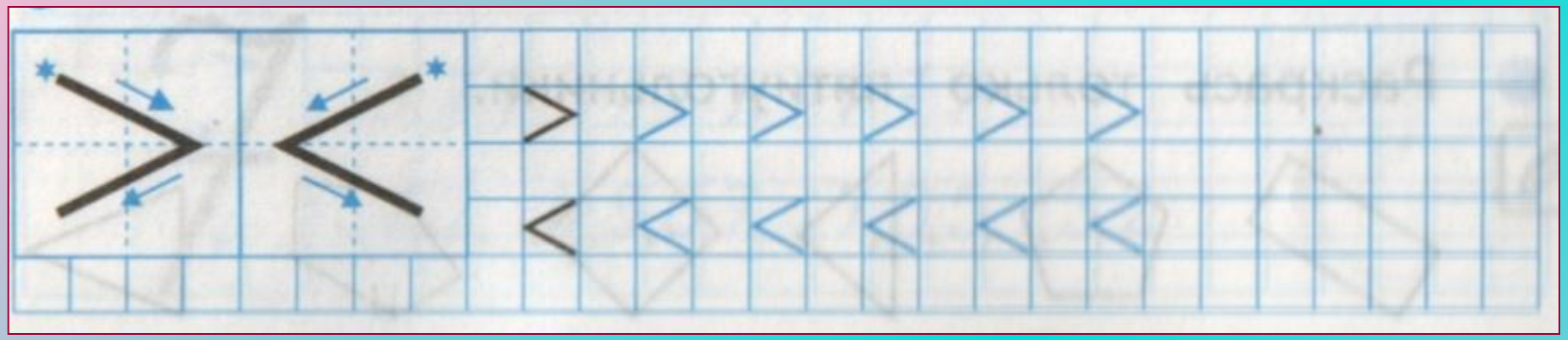

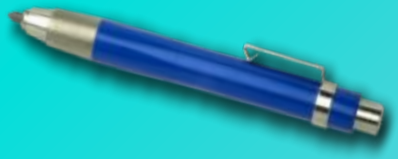

Спасибо за урок!