Математика 4класс

Молчановский район
МОУ Тунгусовская СОШ
Учитель начальных классов
Попова Светлана Николаевна

Задачи на движение

- Задача №1
- Задача №2
- Задача №3
- Задача №4
- Задача №5

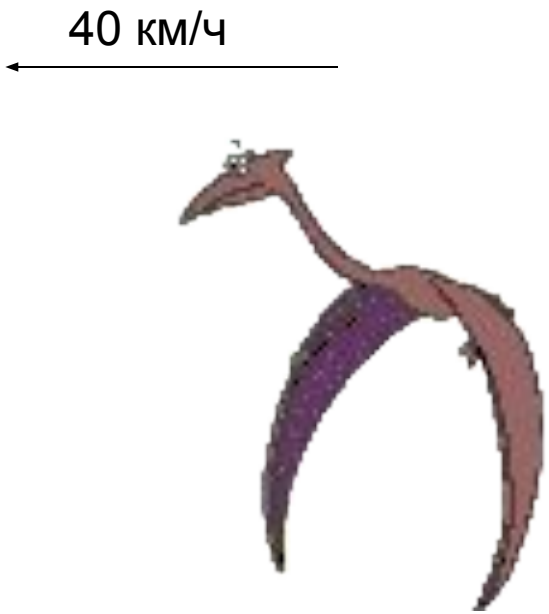

Задача№1

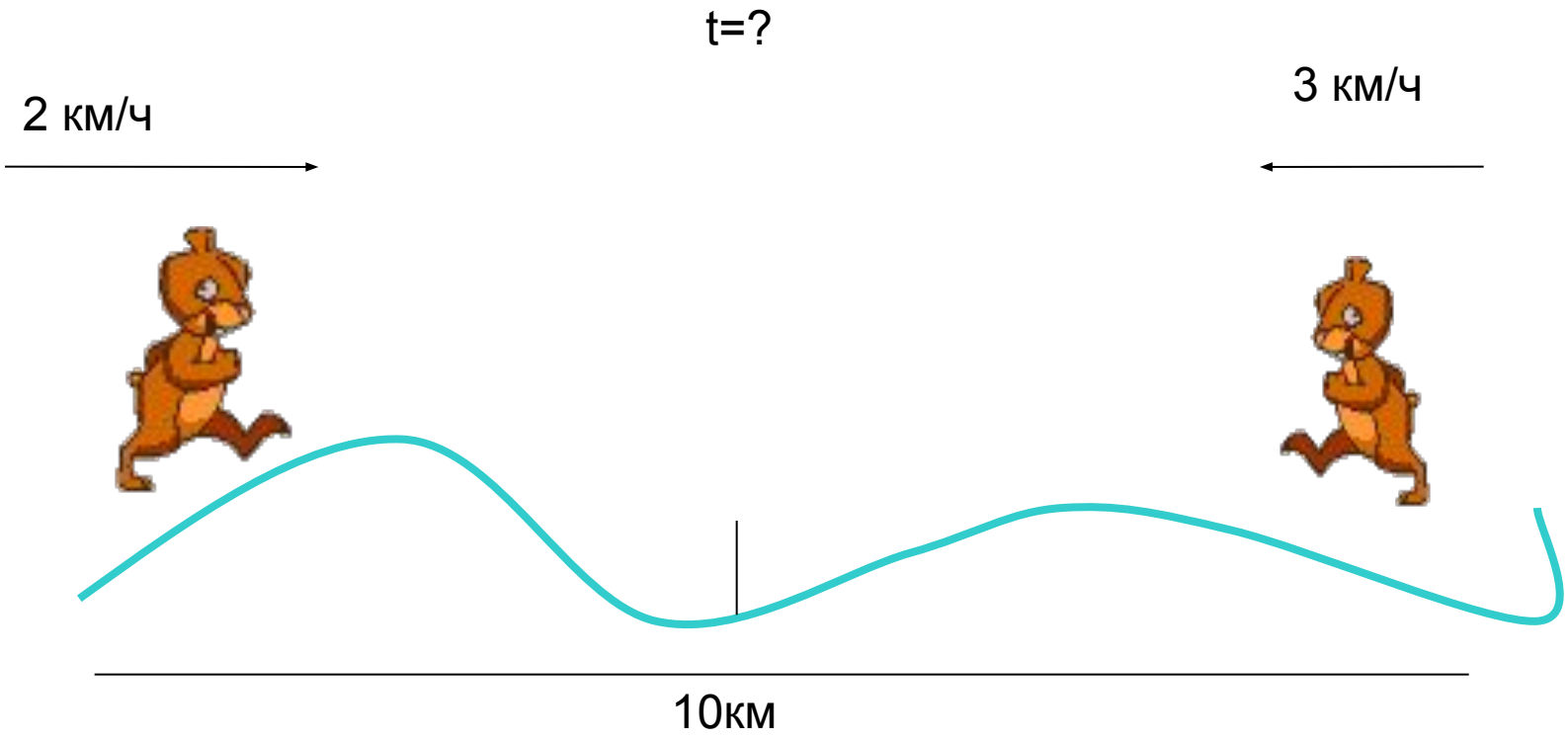

Задача №2

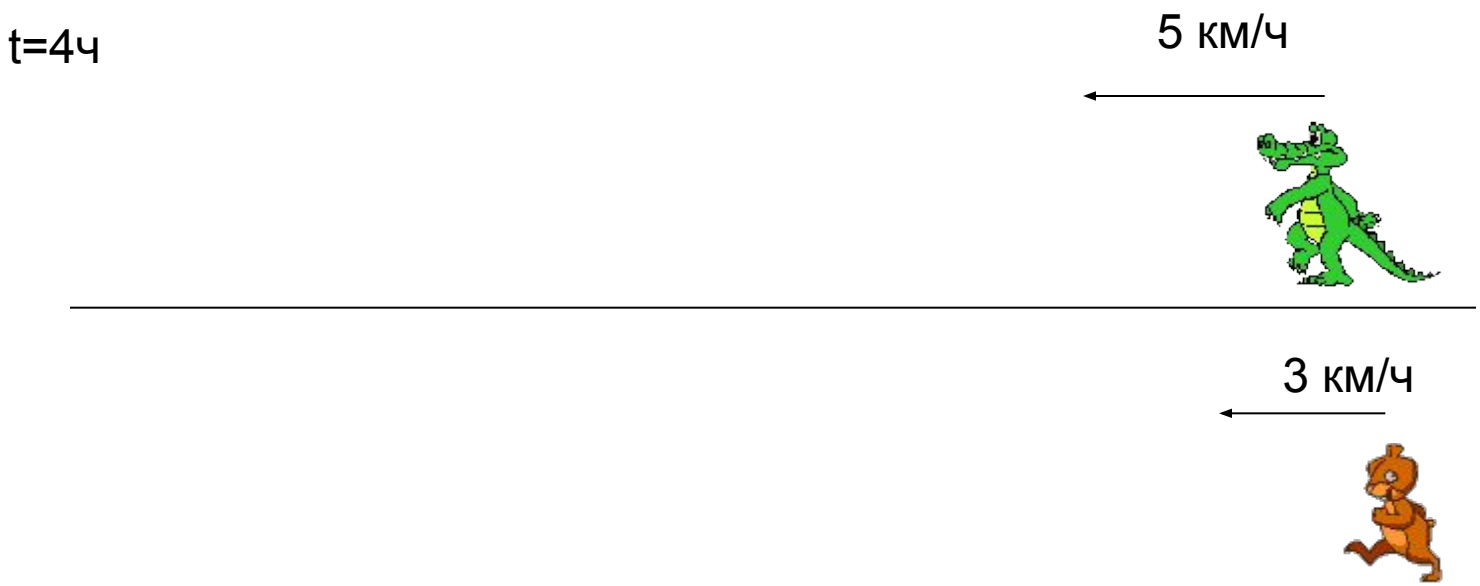

- Составь по рисунку задачу.
- Придумай вопрос.

Задача №3

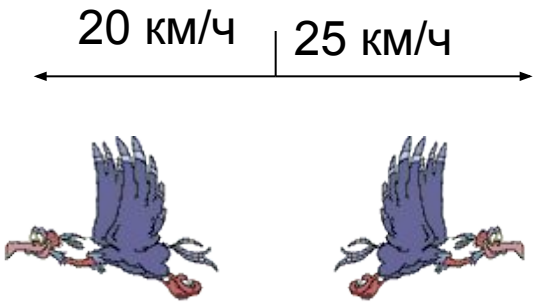

Два орла вылетели одновременно из гнезда и полетели в противоположных направлениях. Один летел со скоростью 20 км/ч, а другой со скоростью 25 км/ч. На каком расстоянии они буду через 4 часа?

t=4ч

? км

Задача №4

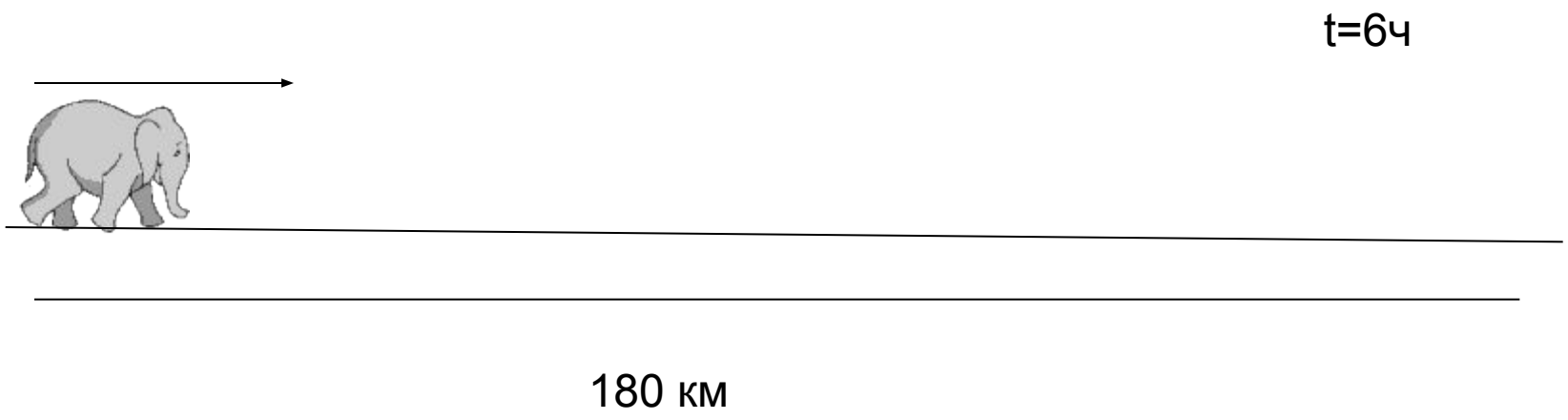

- Слон прошёл до водопоя 180 км за 6 часов. С какой скоростью он шёл?

Задача №5

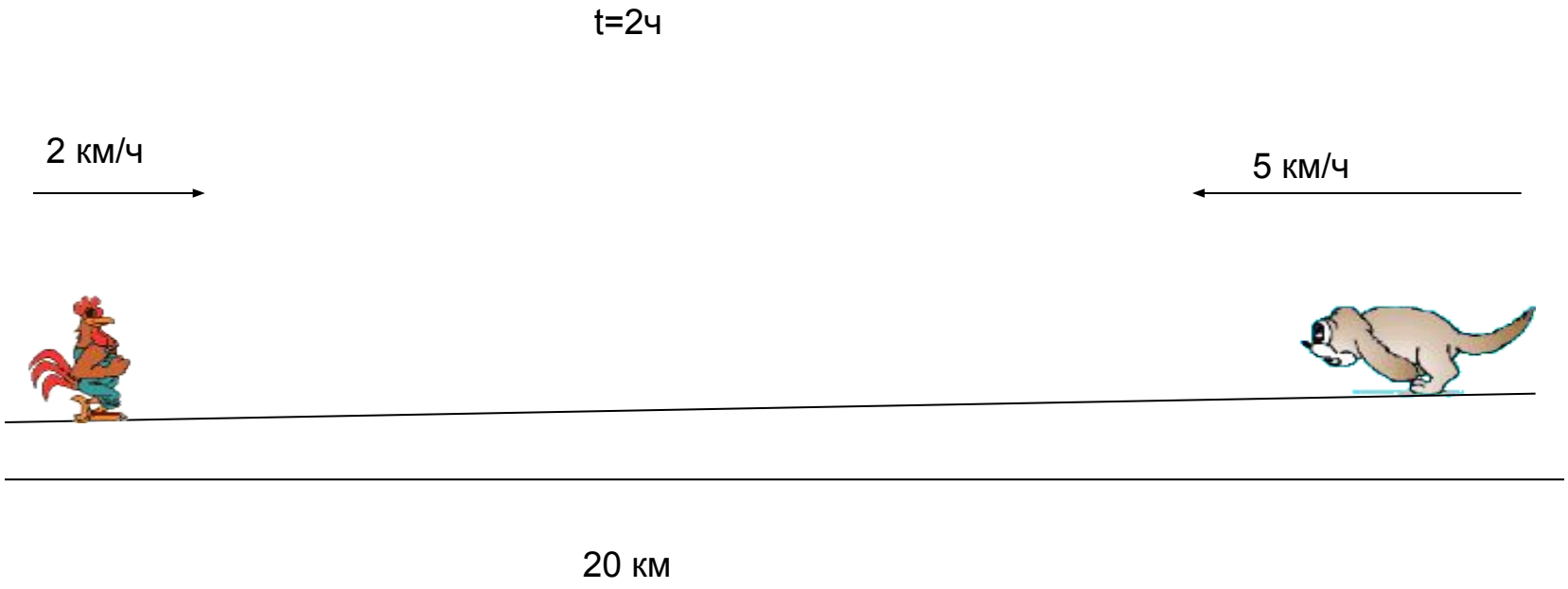

- Петушок и собака двигаются на встречу друг другу. Скорость петушка 2 км/ч, а скорость собаки 5 км/ч. На каком расстоянии друг от друга они будут через 2 часа, если сейчас между ними 20 км?

Спасибо за внимание!
Урок закончен!