Попугай Кеша

Задачи на внимание

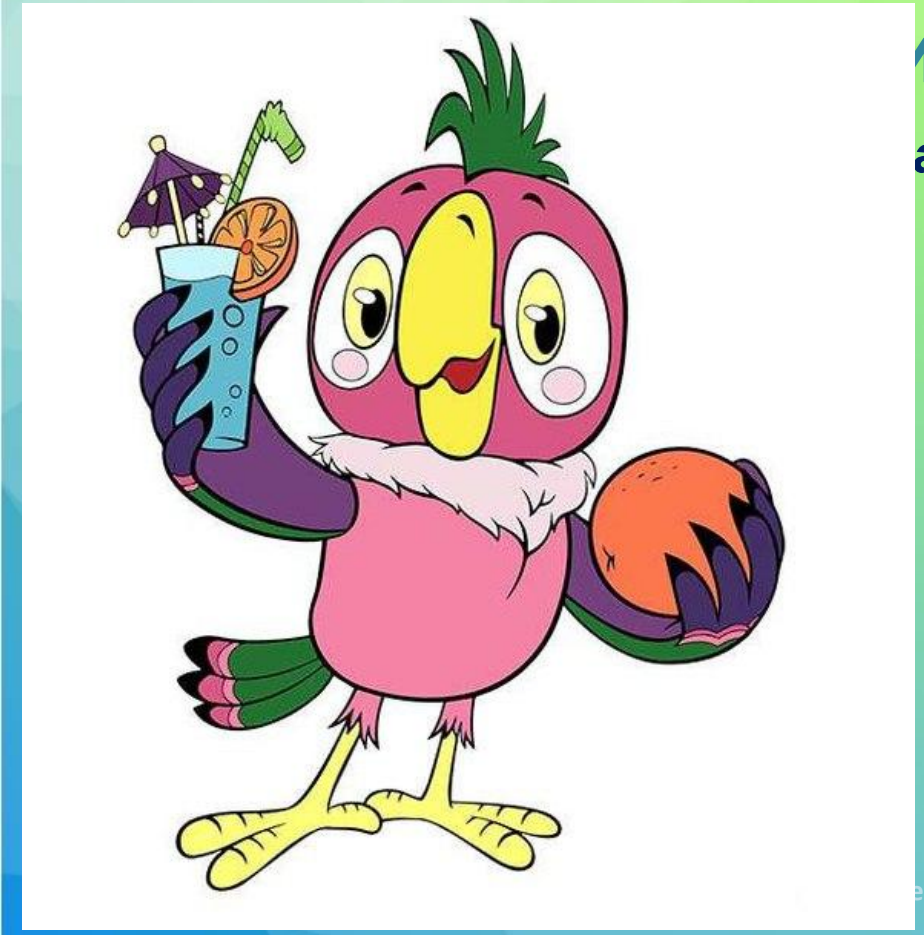

ика, 1 класс

азлы

Неверова Ольга Ивановна
учитель начальных классов
МКОУ Шубенская СОШ
Зонального района
Алтайского края

erova.usoz.ru

Предлагаю решить 12 задач на внимание.
Чтобы проверить ответ, нажмите на рисунок.
Если правильно ответите на все вопросы, узнаете, кто изображён на картине.
Желаю удачи!

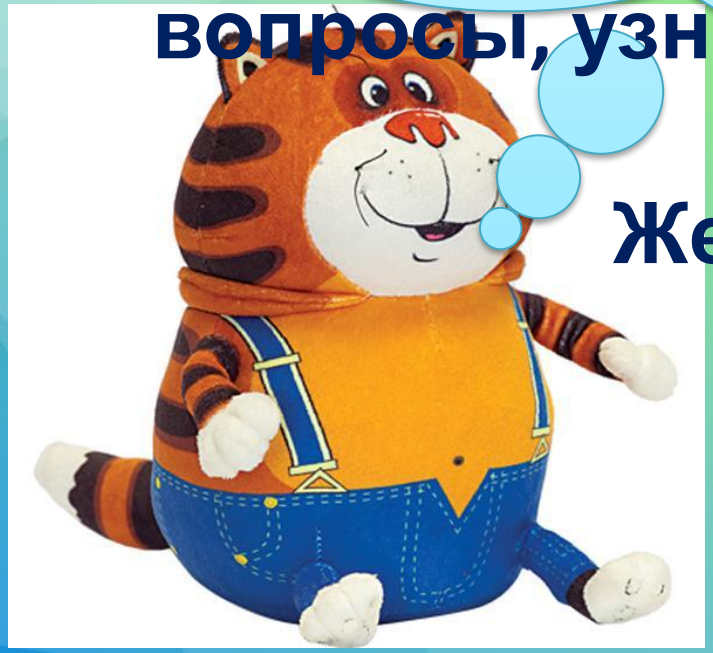

Для того, чтобы перейти на следующий слайд, нажмите на

oineverova.usoz.ru

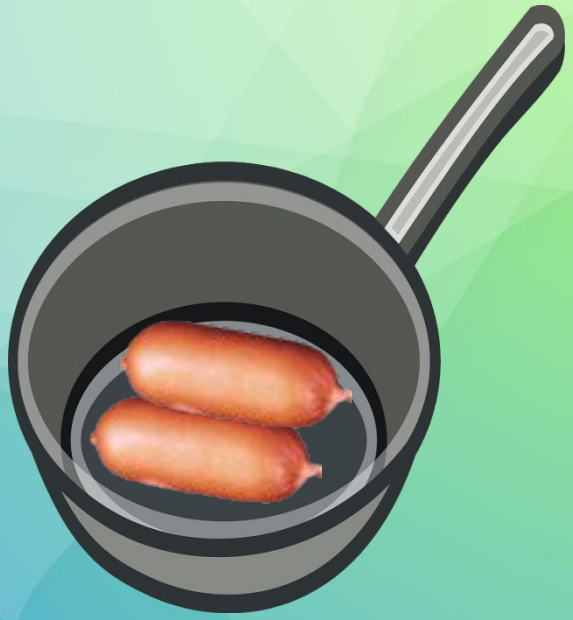

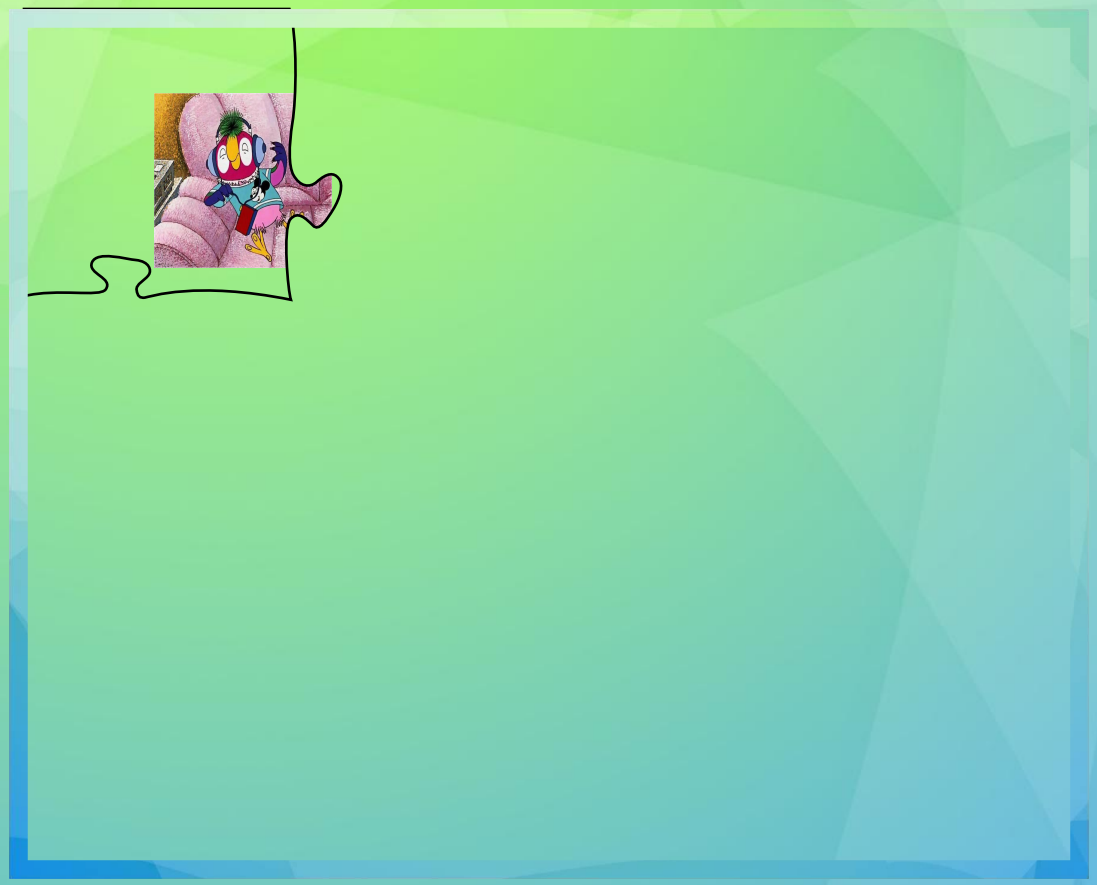

Две сардельки варятся шесть минут. Сколько времени будут вариться восемь таких сарделек?

6 минут

oineverova.usoz.ru

Пять лампочек тускло горели в люстре. Хлопнули двери – и две перегорели. Сделать нам нужно малость: сказать, сколько ламп осталось?

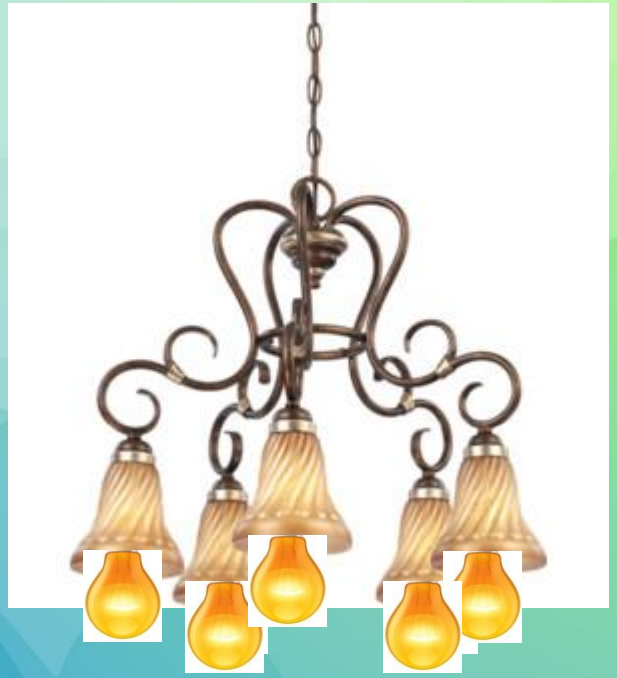

5 лампочек

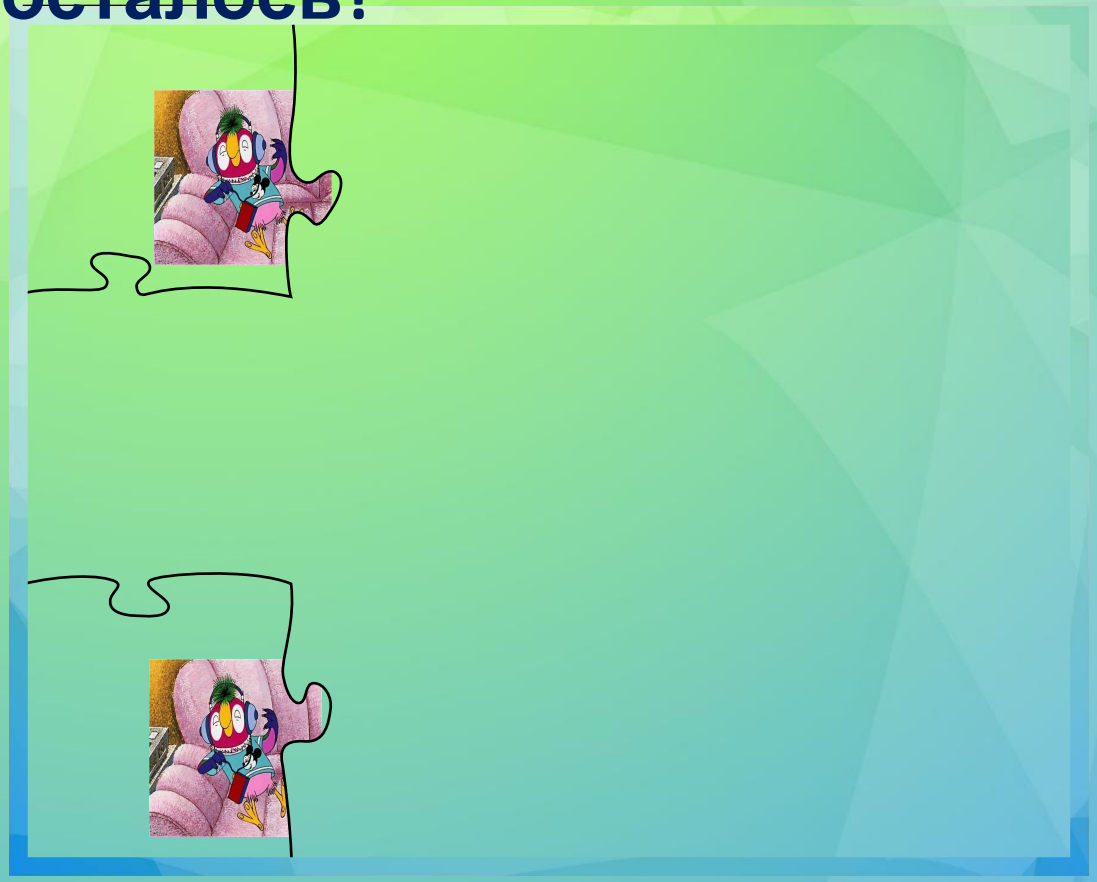

oineverova.usoz.ru

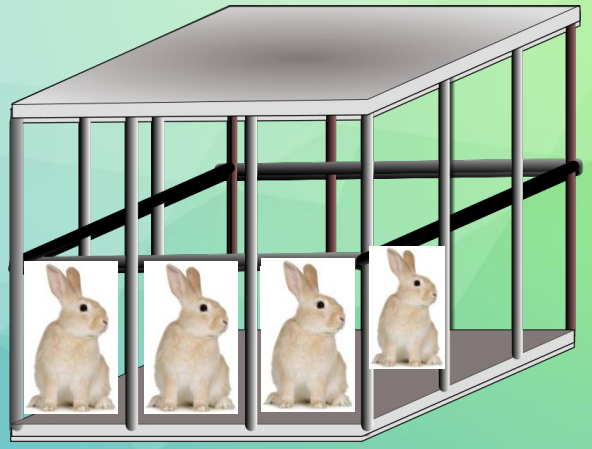

В клетке находились четыре кролика. Четверо ребят купили по одному из этих кроликов, и один кролик остался в клетке. Как это могло случиться?

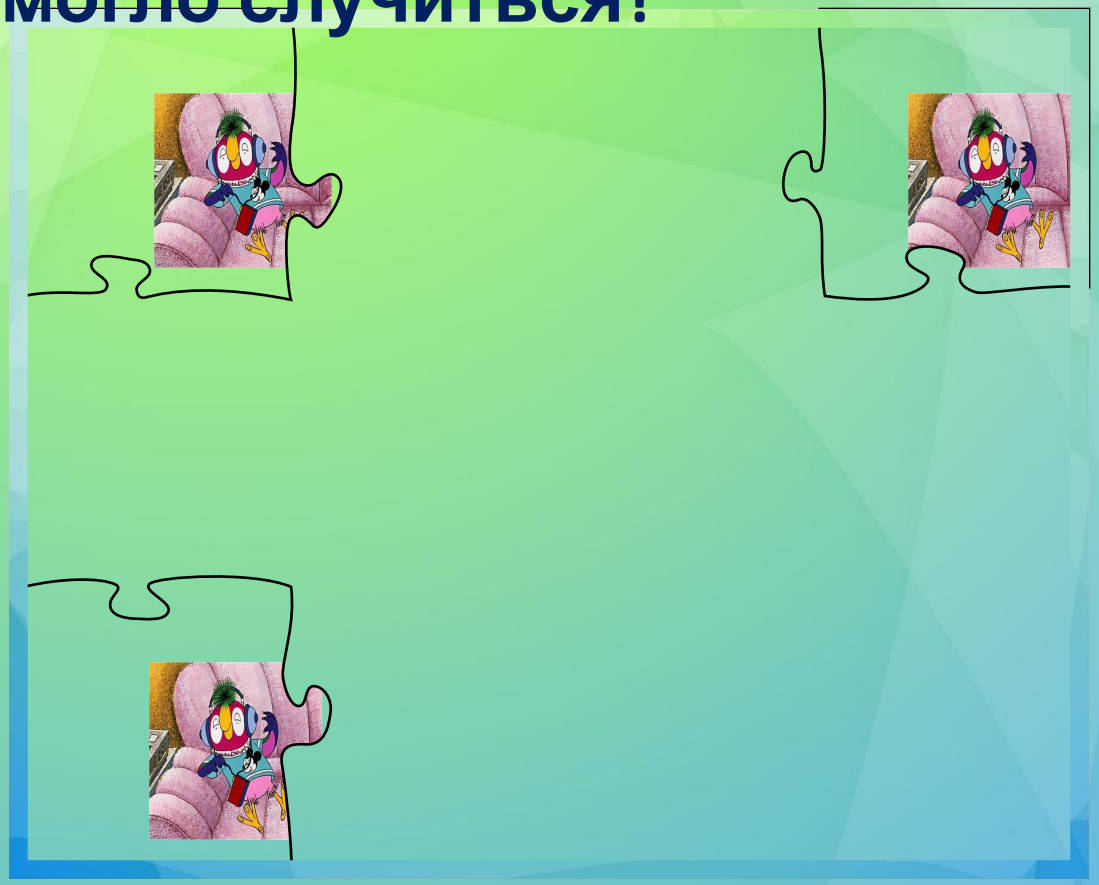

Один мальчик купил кролика вместе с клеткой

oineverova.usoz.ru

Когда гусь стоит на двух ногах, то весит четыре килограмма. Сколько будет весить гусь, когда встанет на одну ногу?

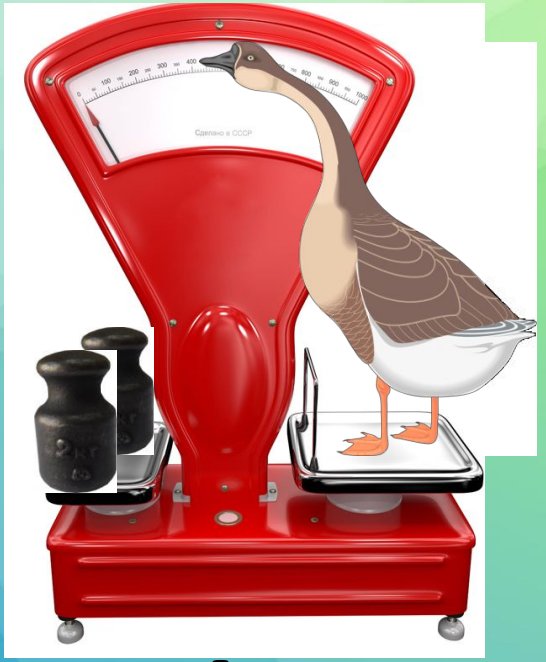

4 кг.

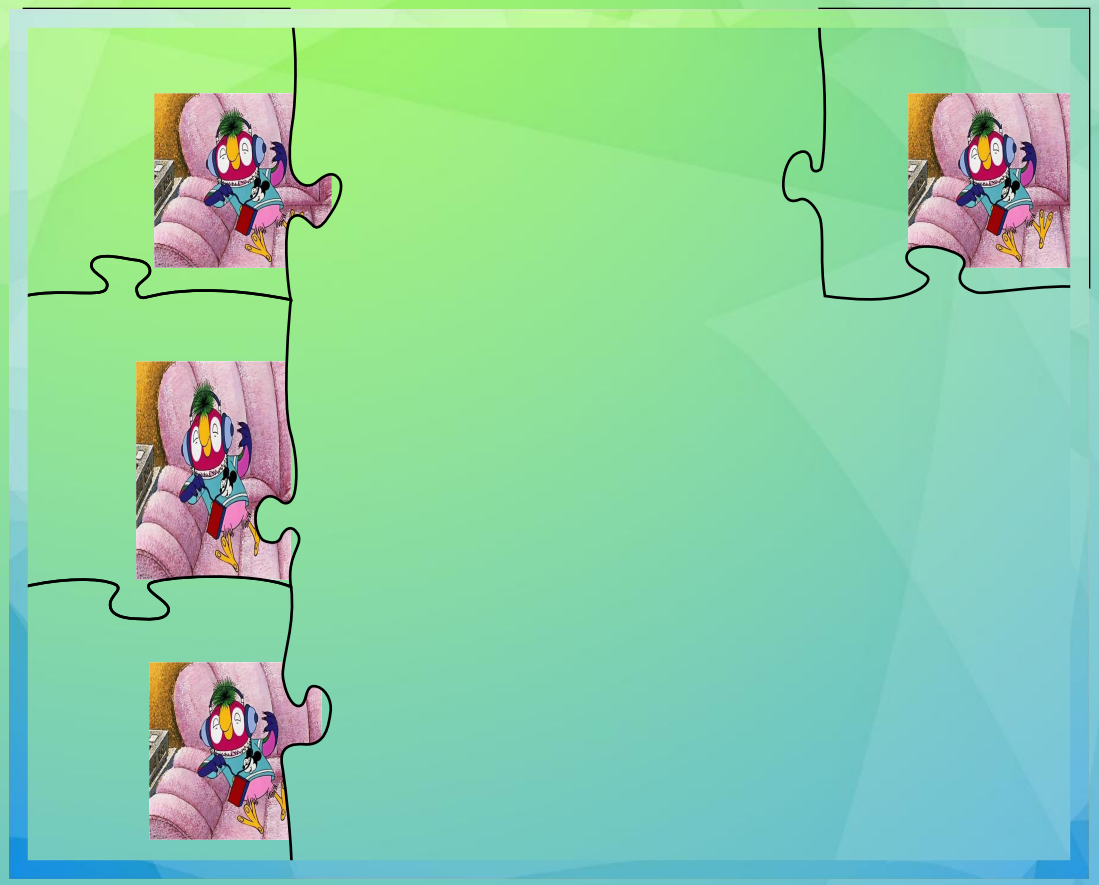

oineverova.usoz.ru

На столе стояли три стакана с вишней. Костя съел один стакан вишни, поставив пустой стакан на стол. Сколько стаканов осталось?

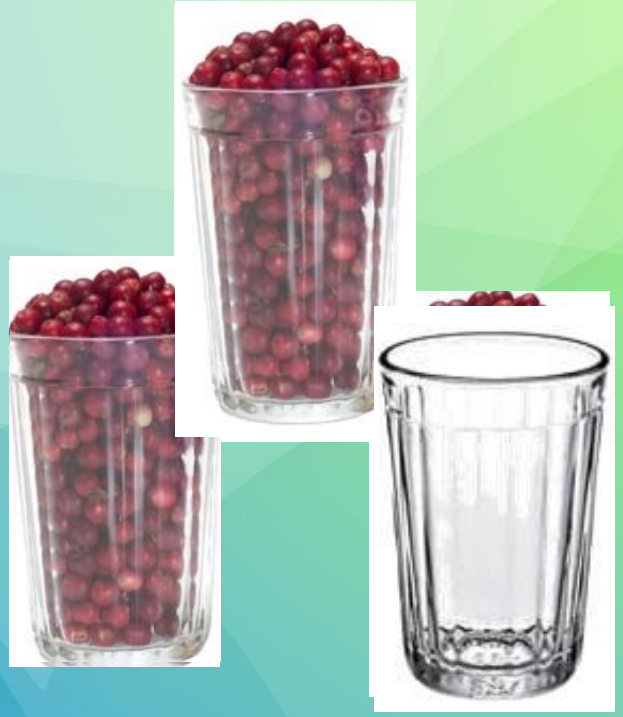

Три стакана

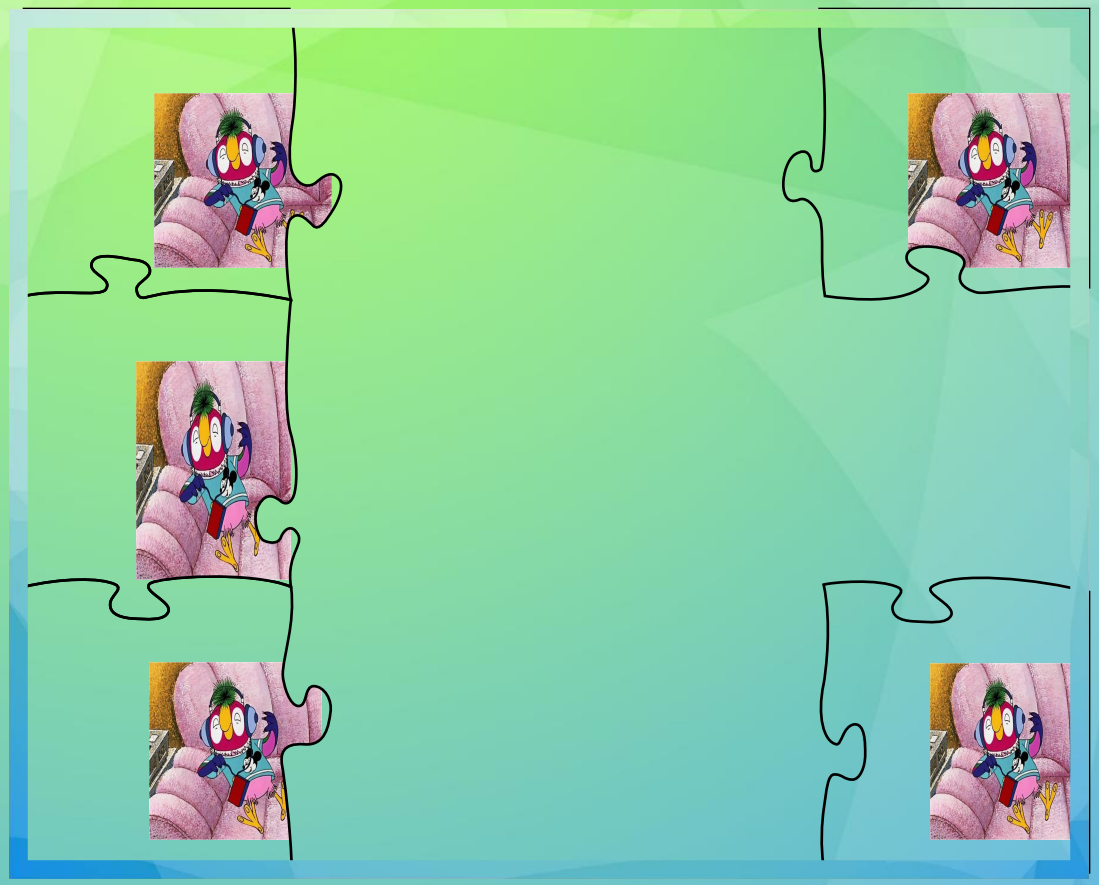

oineverova.usoz.ru

Две матери, две дочки да бабушка с внучкой. Сколько их было?

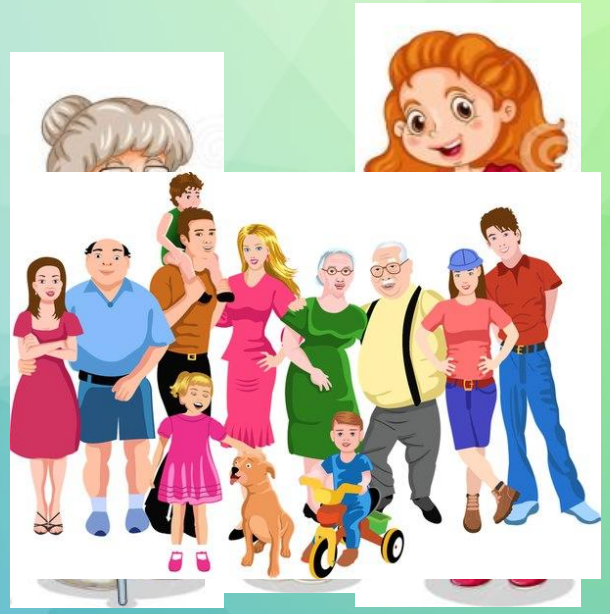

Трое

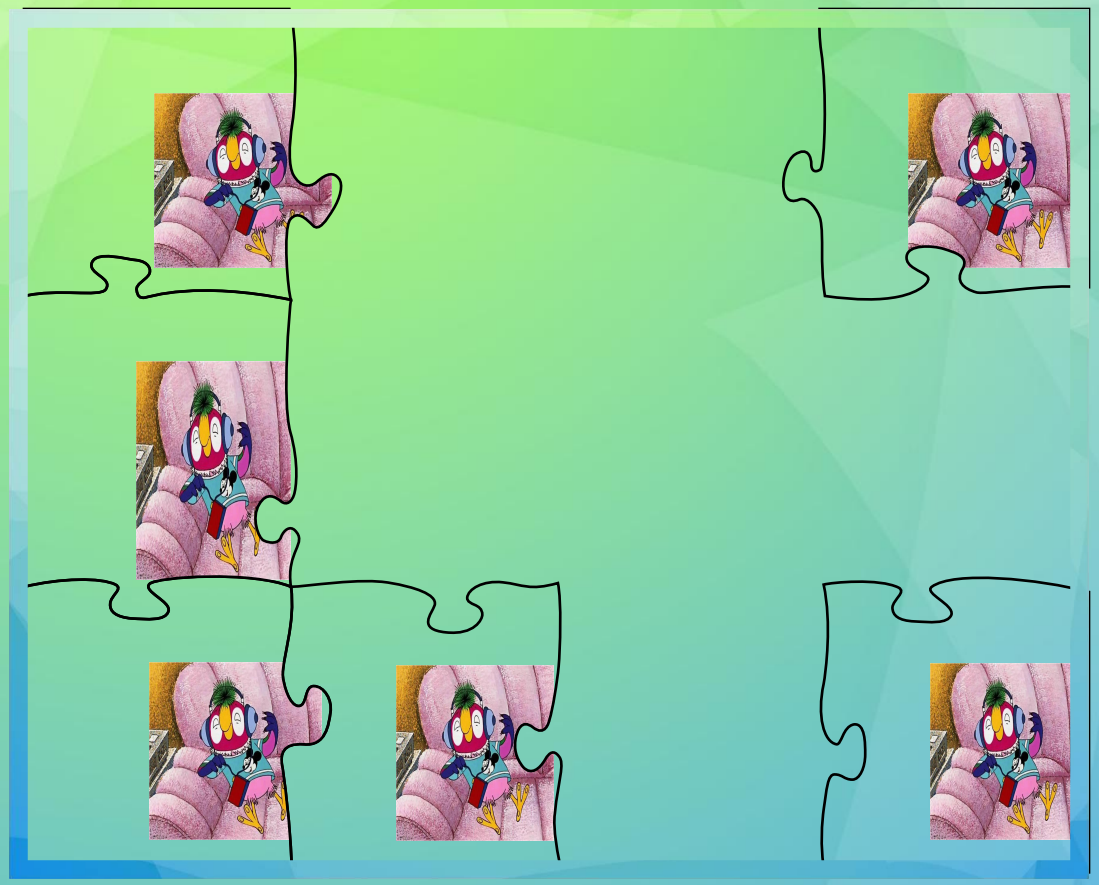

oineverova.usoz.ru

Сидят три кошки, против каждой кошки – две кошки. Много ли их?

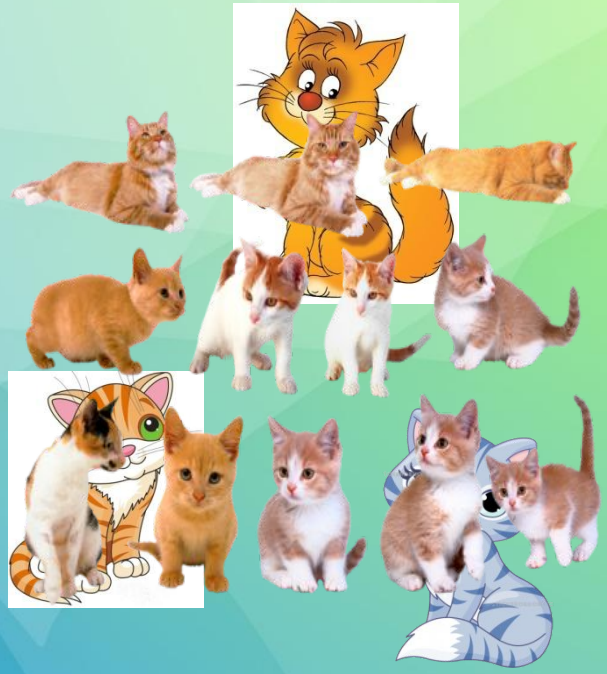

Три

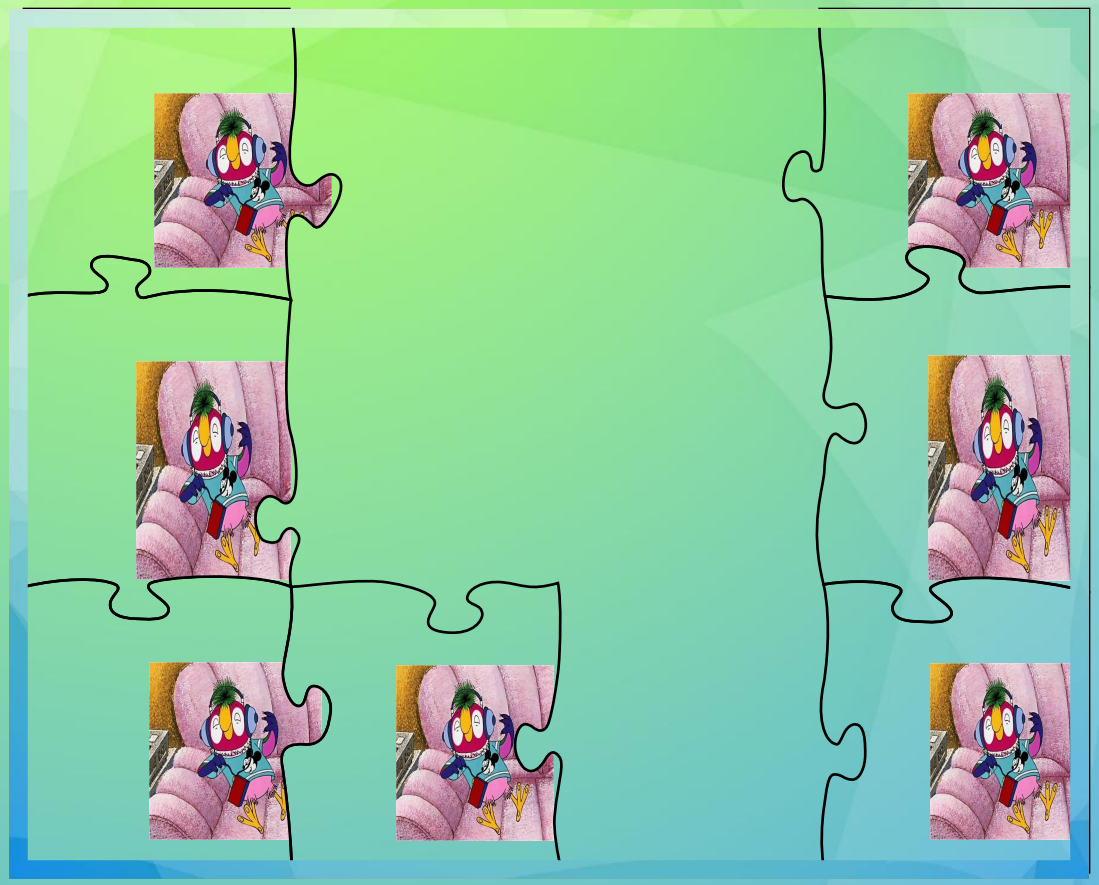

oineverova.usoz.ru

У одного мужчины спросили, сколько у него детей. Он ответил: у меня четыре сына и у каждого из них есть родная сестра. Сколько же детей у него было?

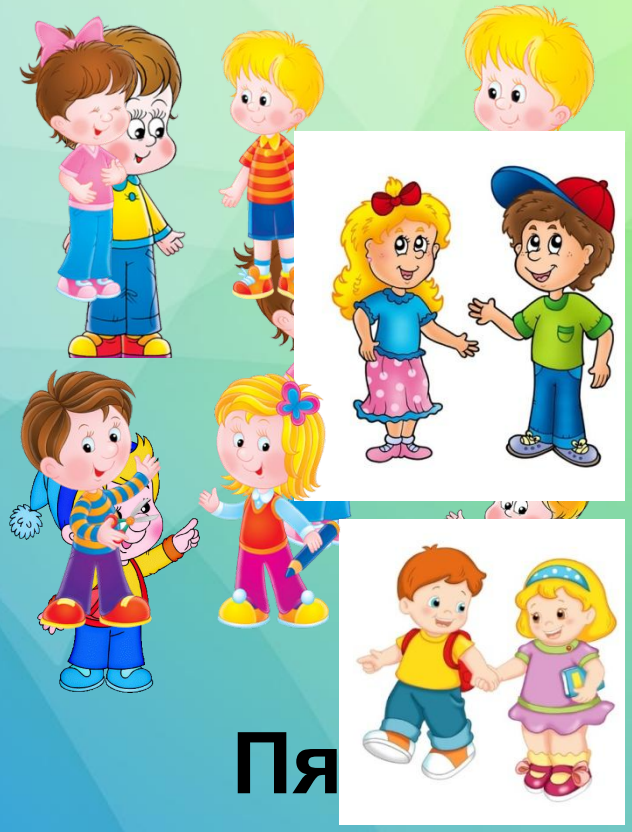

Пя

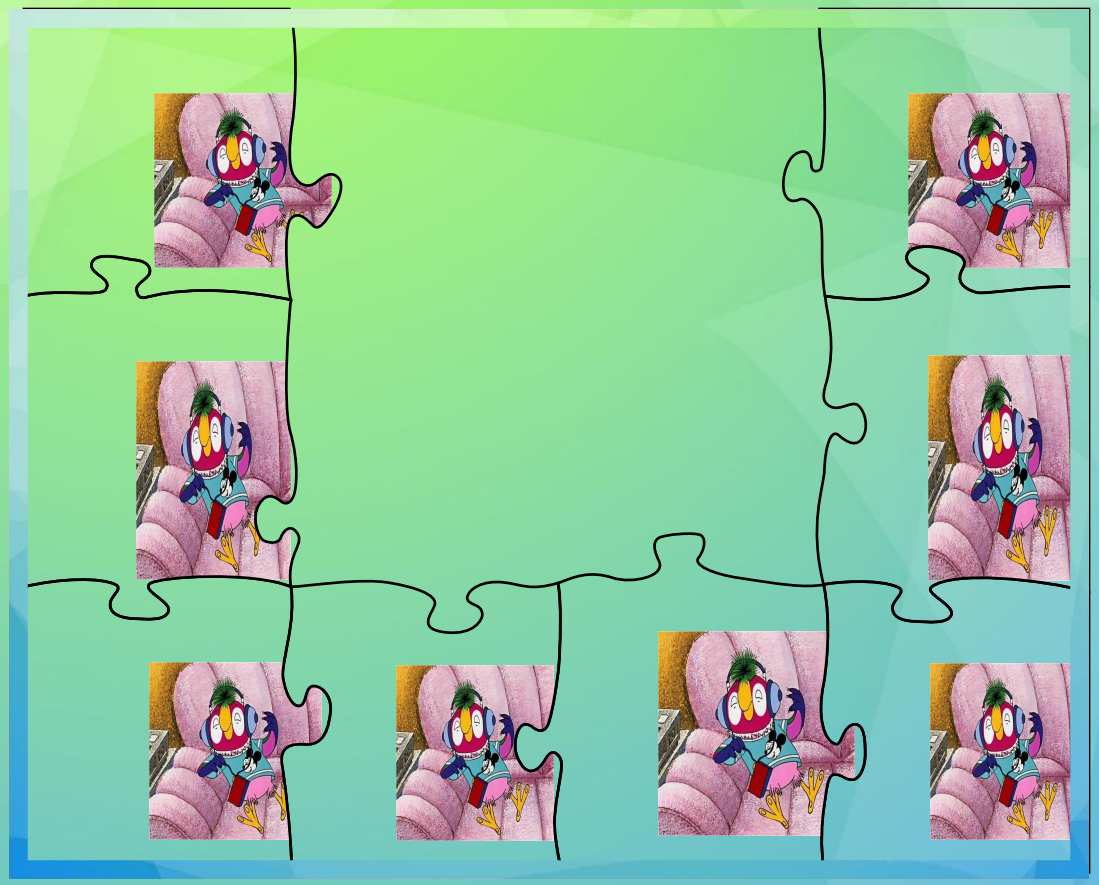

oineverova.usoz.ru

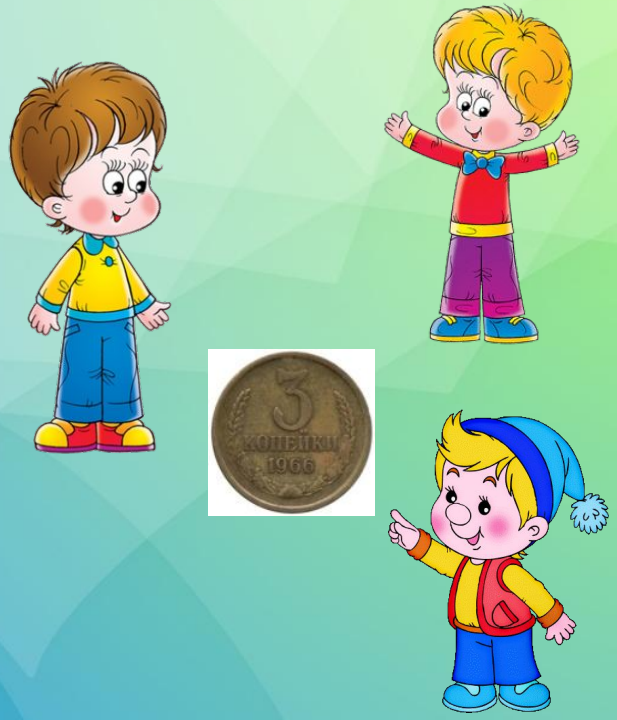

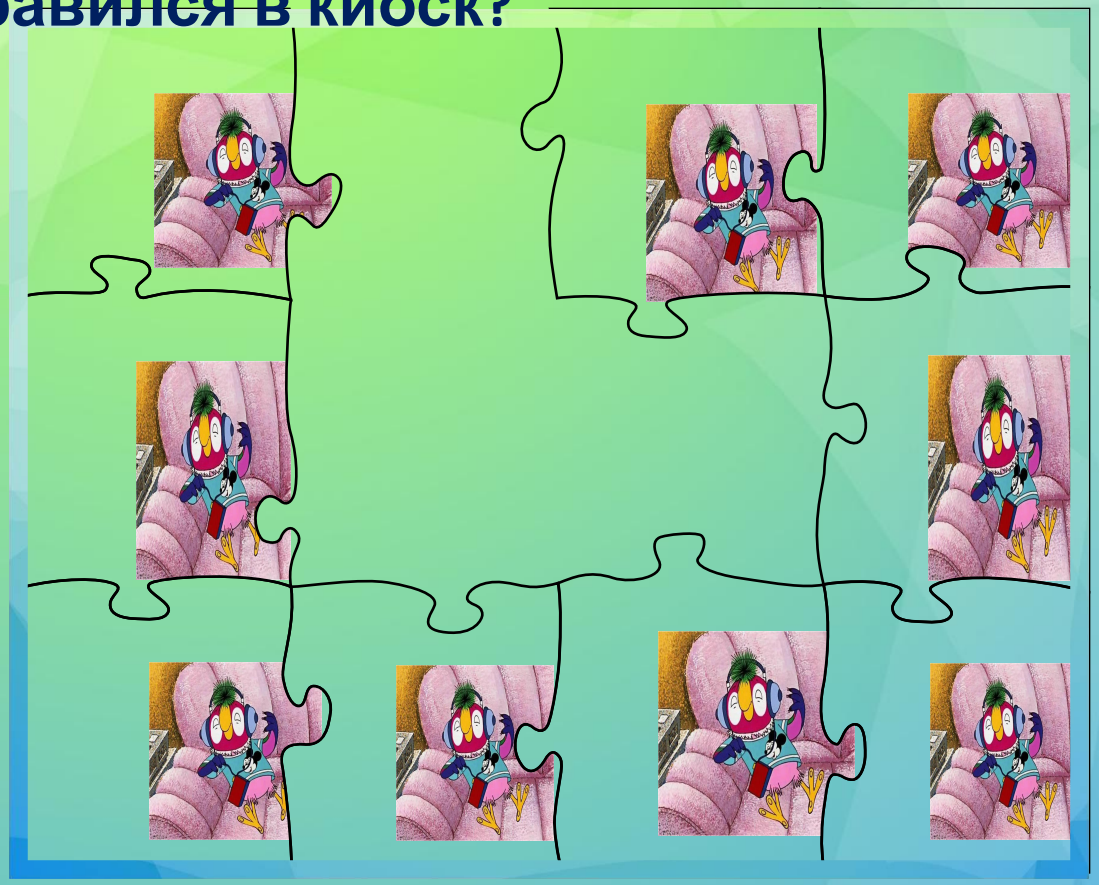

Три мальчика: Коля, Петя и Ваня - отправились в киоск.
По дороге у лавочки они нашли три копейки.
Сколько бы денег нашёл один Ваня, если бы он отправился в киоск?

Три копейки

oineverova.usoz.ru

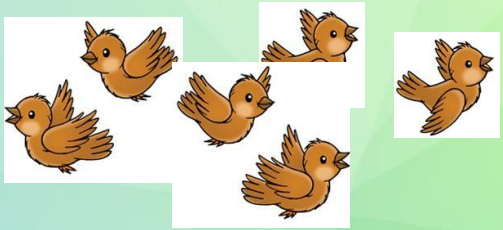

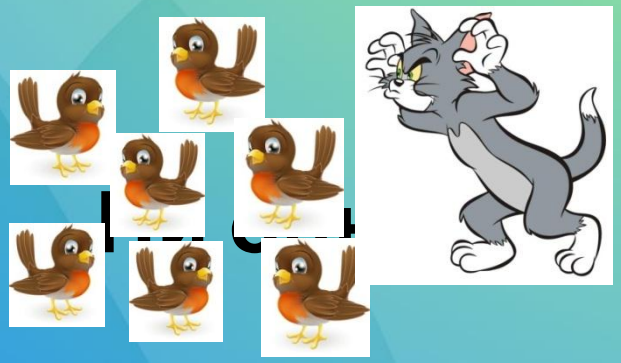

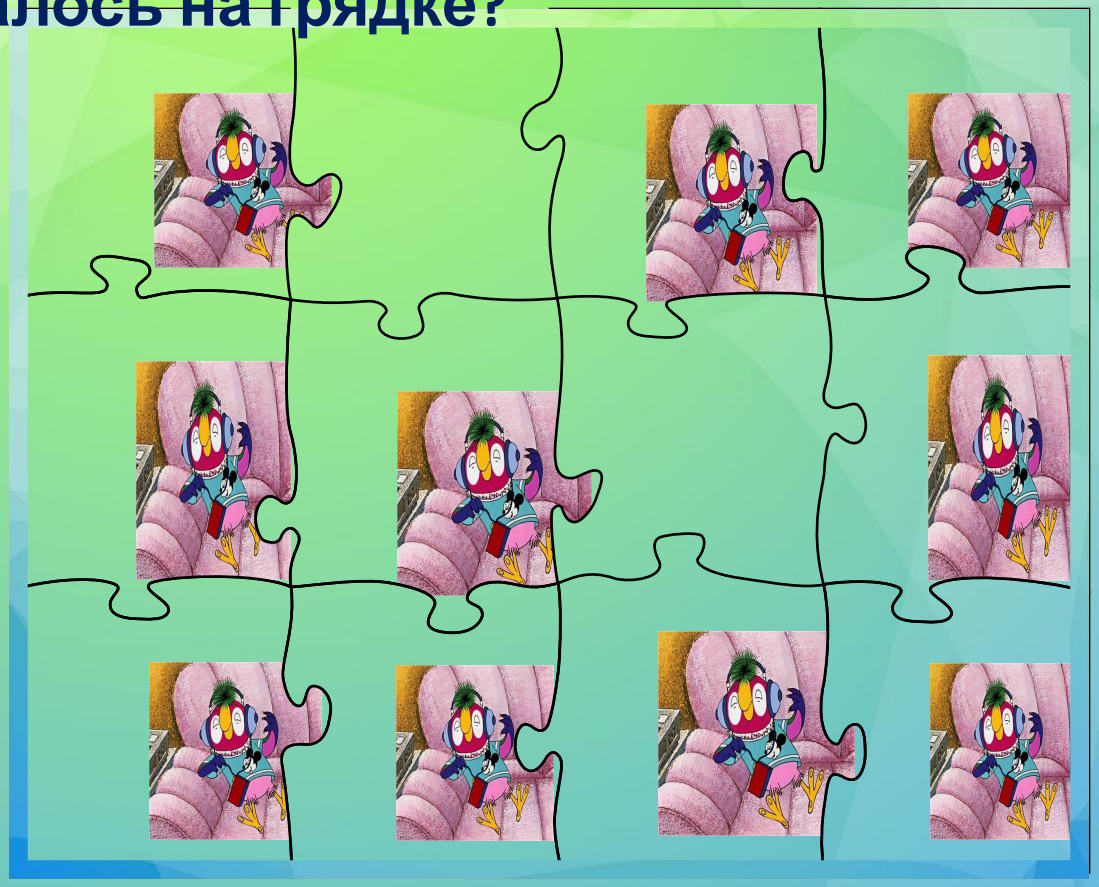

Семь воробьишек спустились на грядки. Скачут и что-то клюют без оглядки. Котик-хитрюга внезапно подкрался, мигом схватил одного и умчался. Вот как опасно клевать без оглядки. Сколько теперь их осталось на грядке?

oineverova.usoz.ru

Что тяжелее – один килограмм ваты или один килограмм железа?

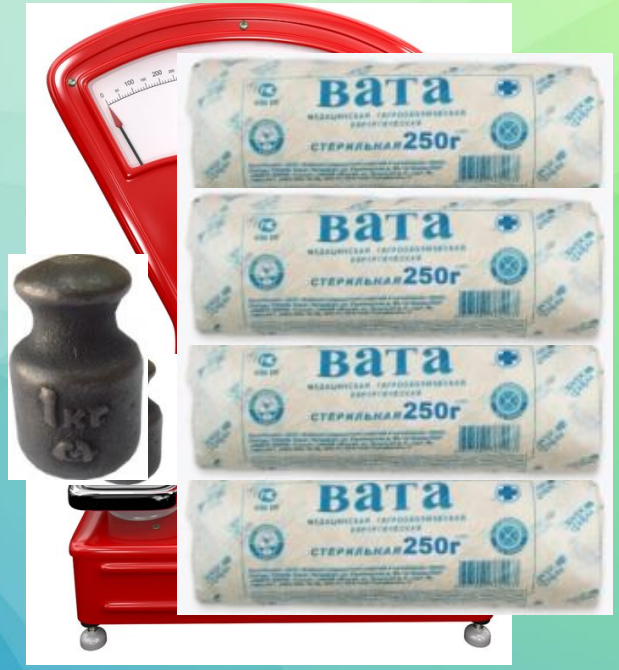

Весят одинаково

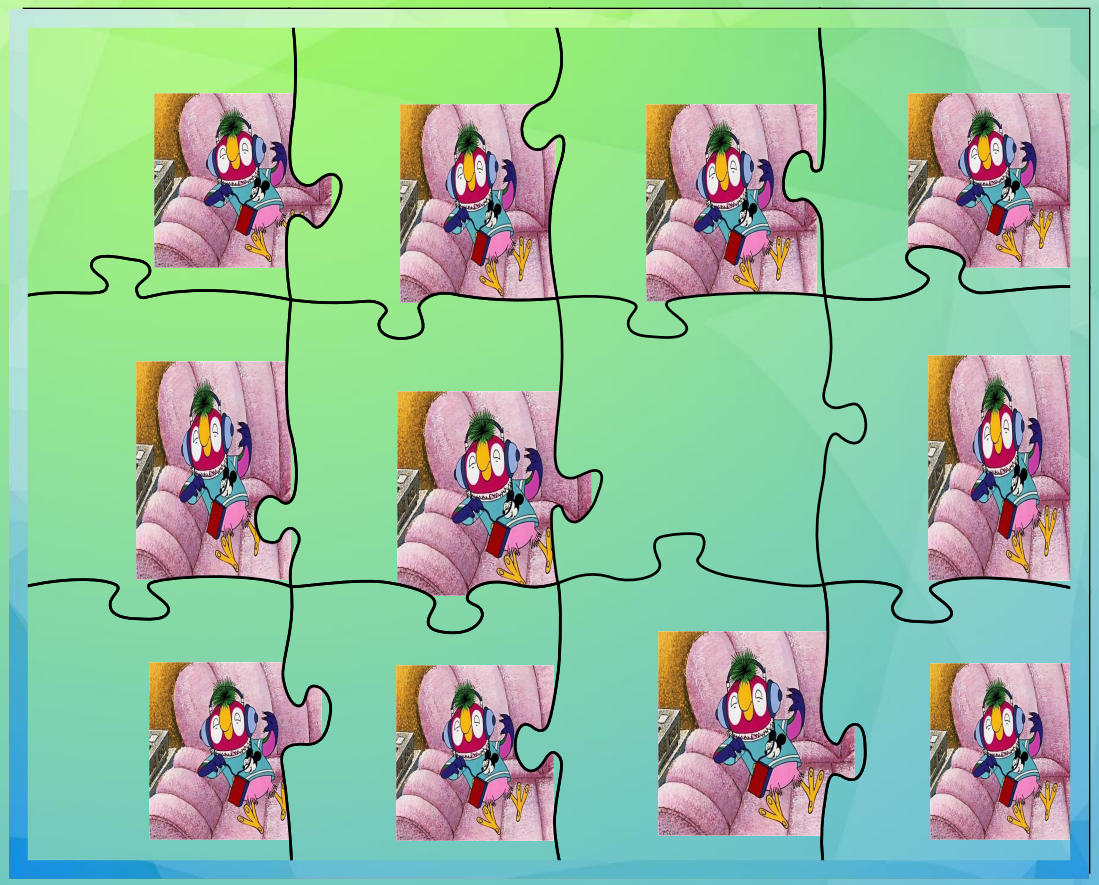

oineverova.usoz.ru

Шёл волк в Москву и повстречал трёх медведей. Каждый из них нёс по кузовку, в каждом кузовке - по Машеньке. Сколько направлялось в Москву?

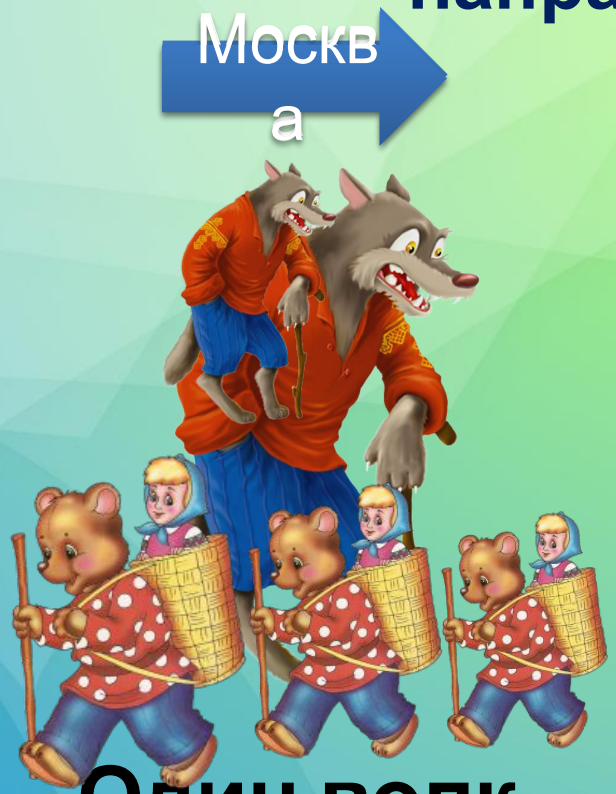

Один волк

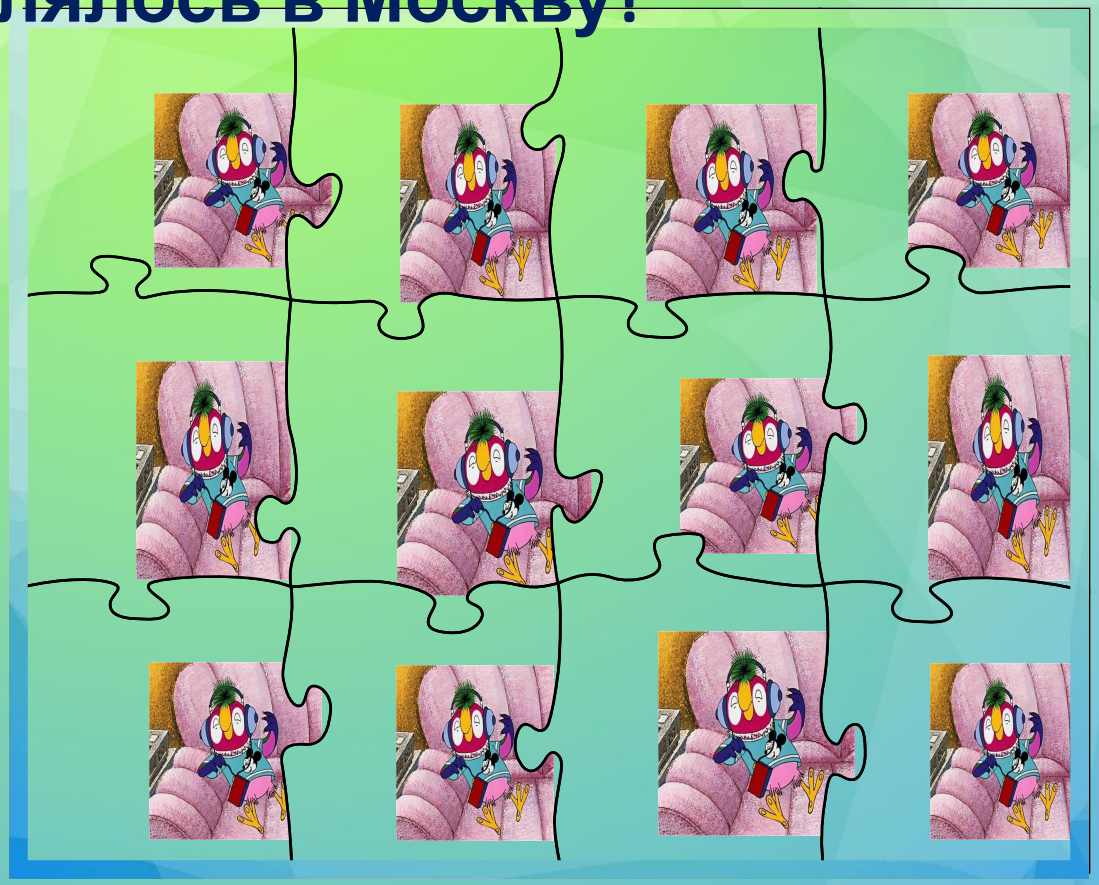

oineverova.usoz.ru

Молодцы!

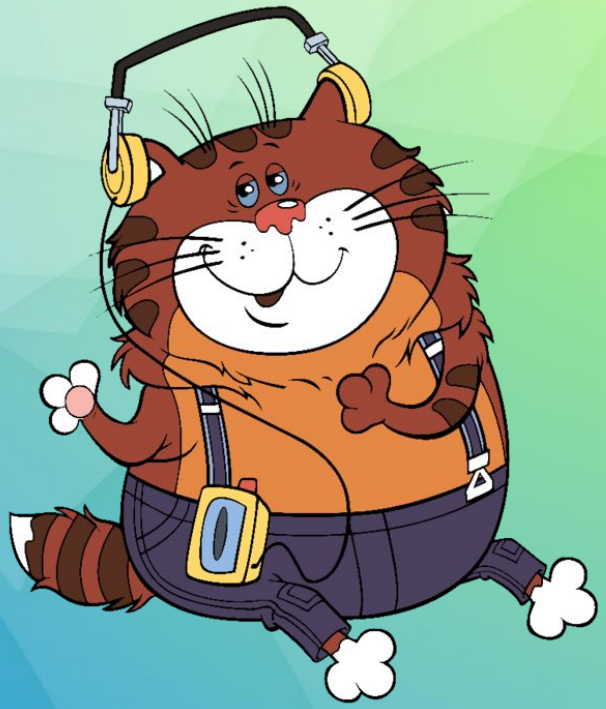

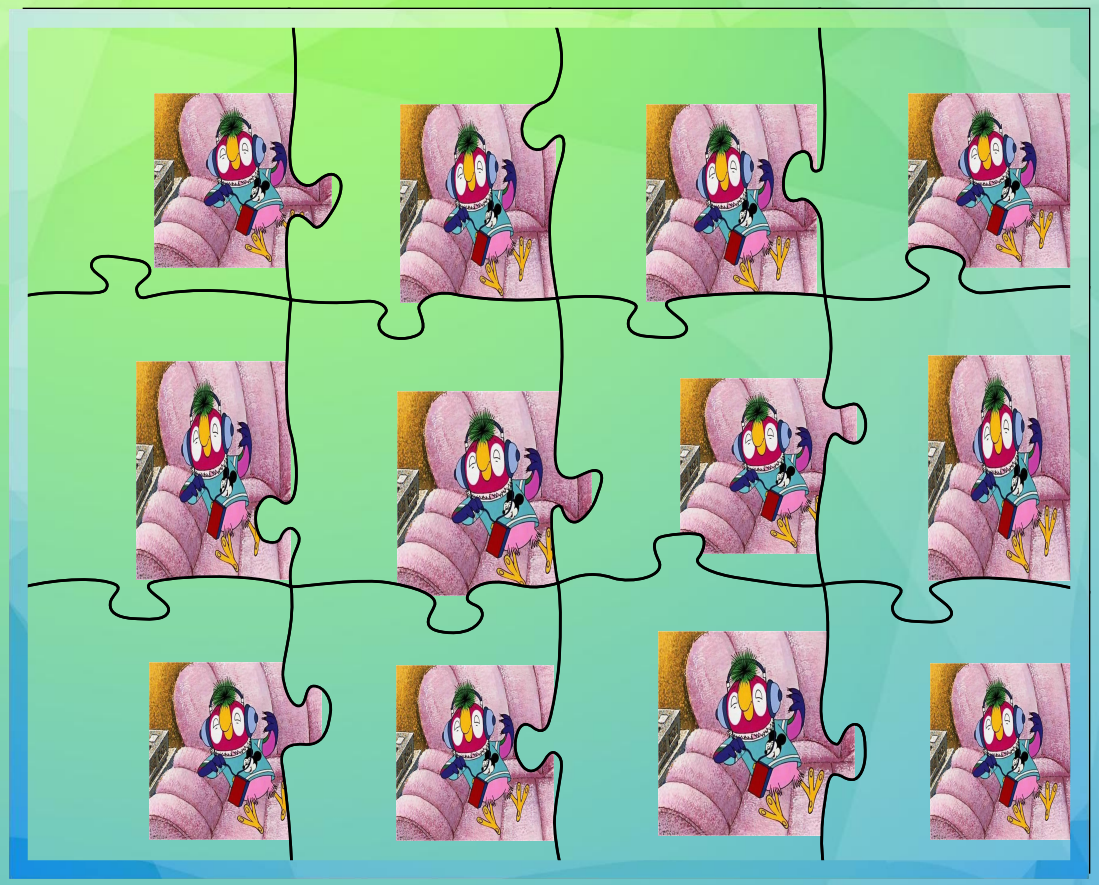

oineverova.usoz.ru

Источники

- Фон
- Попугай Кеша
- Сарделька
- Кастрюля
- Люстра
- Лампочка
- Лампочка
- Кролик
- Клетка
- Гусь
- Гиря 2 кг
- Весы
- Кот
- Стакан с ягодой
- Стакан
- Семья
- Семья
- Кошки
- Кошка
- Кошка
- Кошка
- Мальчик
- Мальчик
- Мальчик
- Дети
- Попугай Кеша
- Дети
- Дети
- Дети
- Три копейки
- Воробей
- Кот
- Воробьи
- Гиря 1 кг
- Вата
- Волк
- Медведь
- Кот

oineverova.usoz.ru