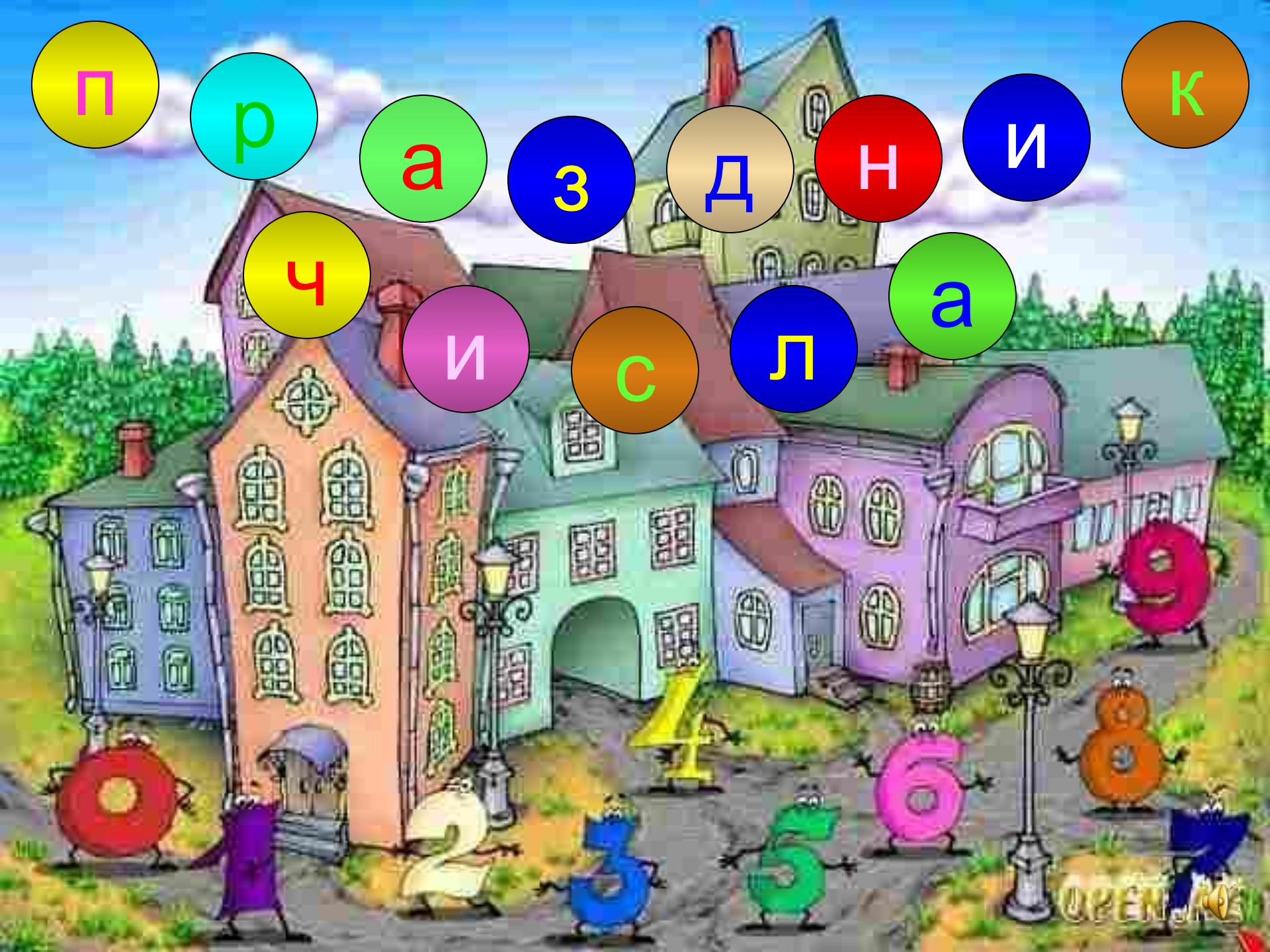
п р а з д н и к
ч и с л а

3 – 2

1 + 1

5 – 2

2 + 2

9 – 4

4 + 2

10 – 3

1-Д

2-Е

О

3-С

4-Я

5-Т

6-

7-К

ДЕСЯТОК

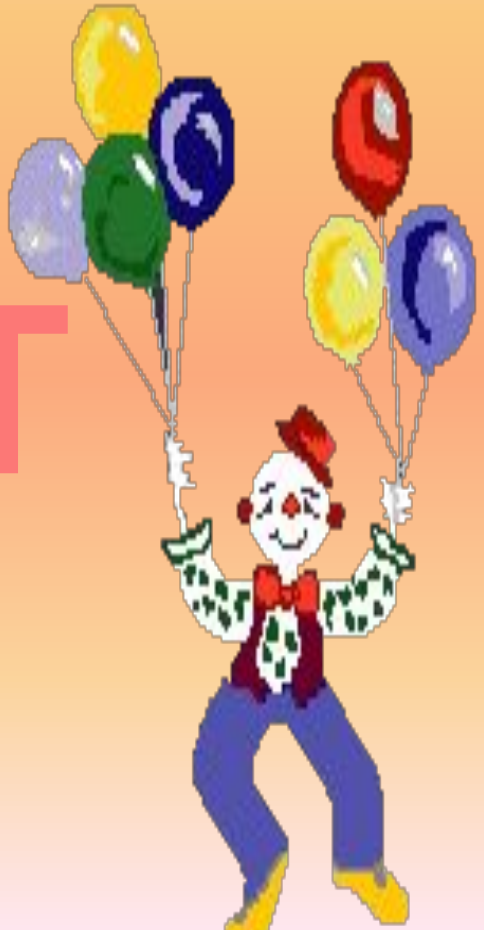

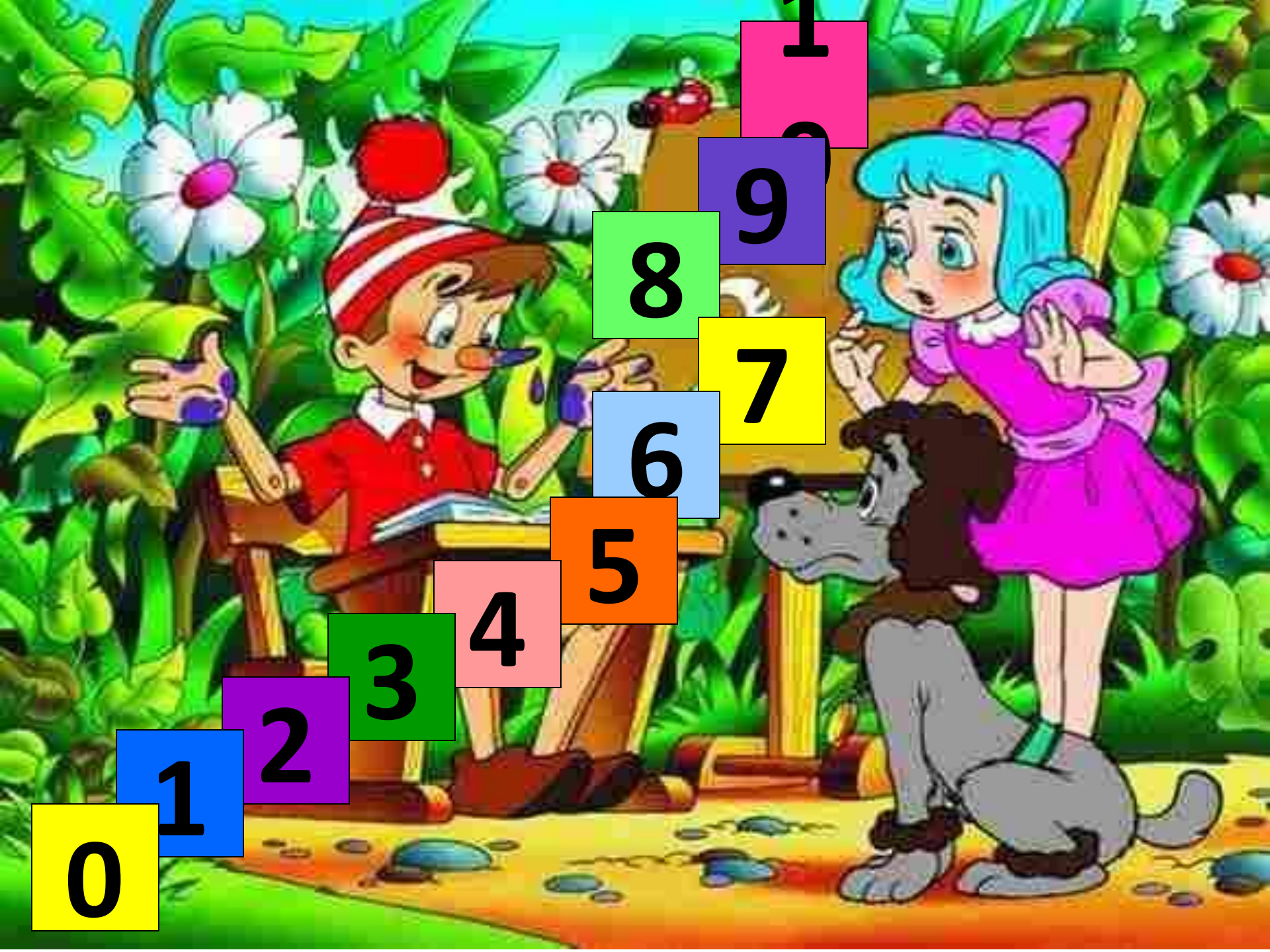
1
9
8
7
6
5
4
3
2
1
0

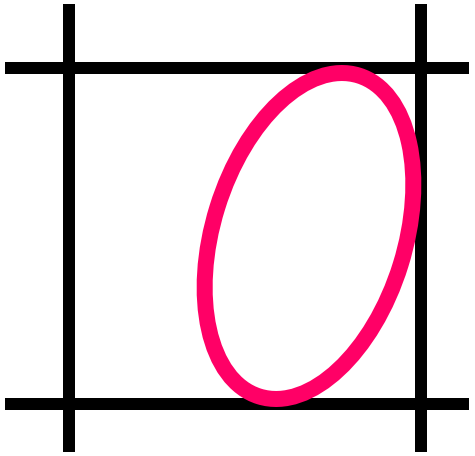

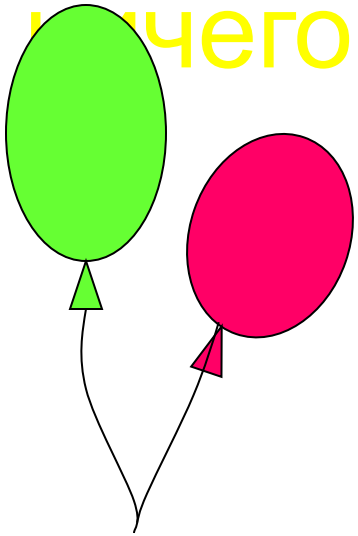

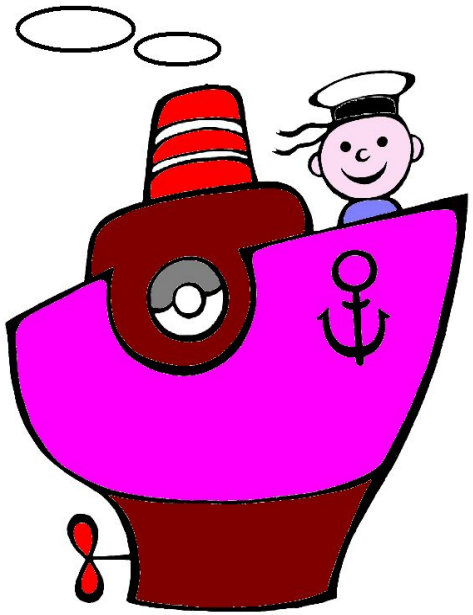

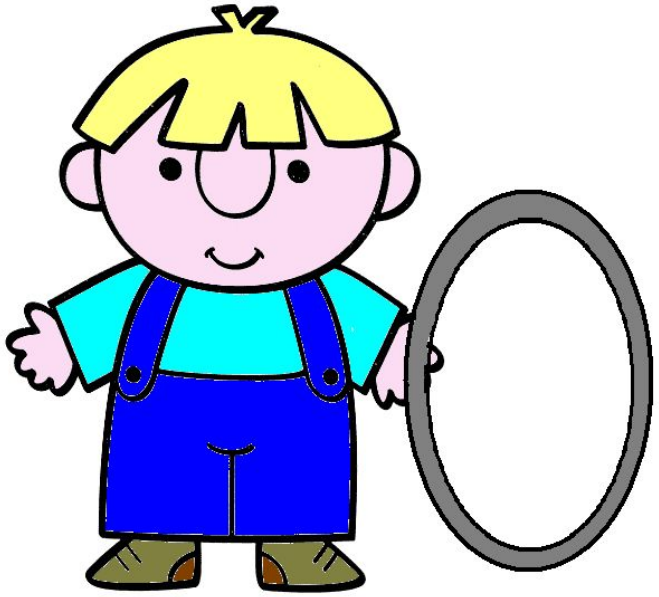

Цифра вроде буквы О -
Это нуль иль ничего.
Круглый нуль такой хорошенький,
Но не значит ничегошеньки!

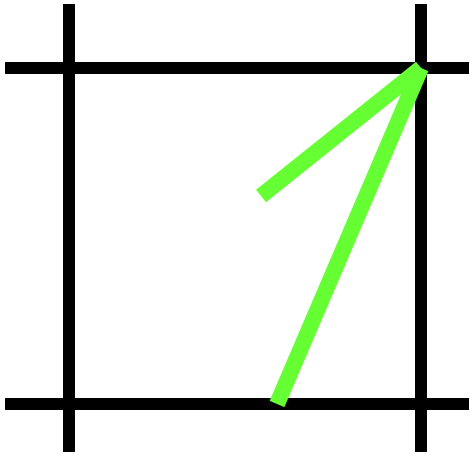

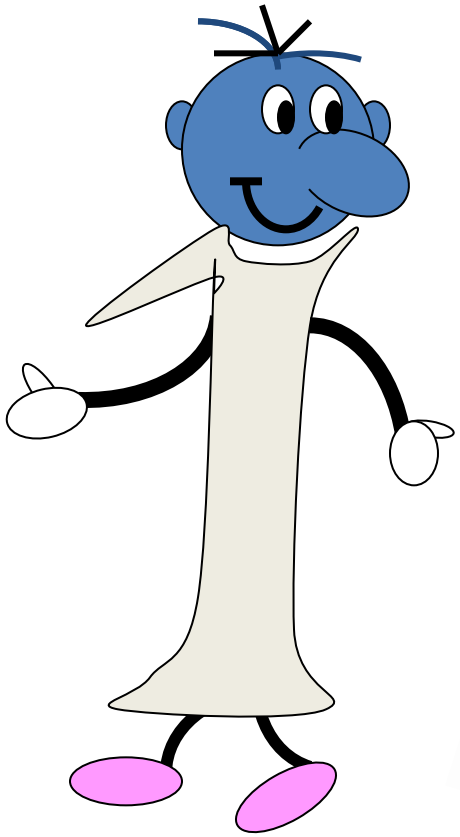

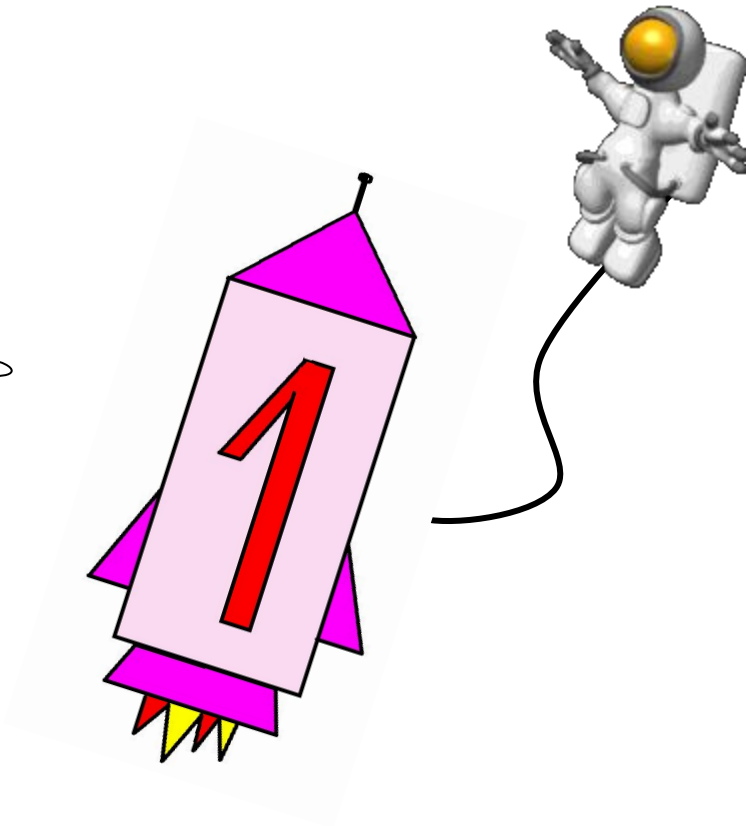

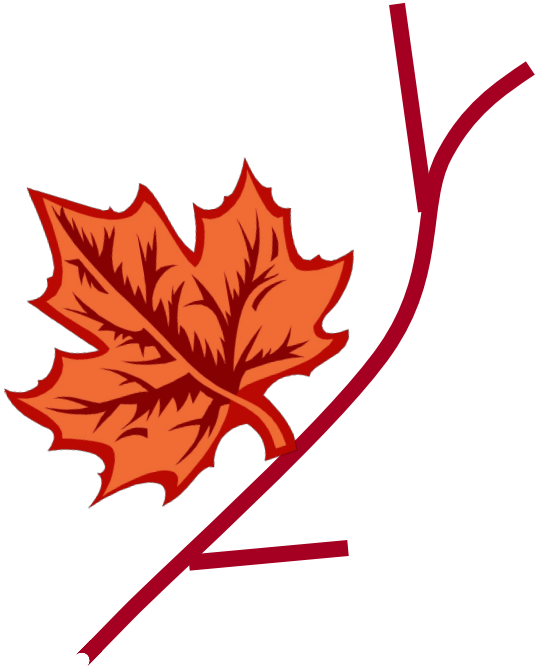

Вот один, иль единица,
Очень тонкая, как спица.

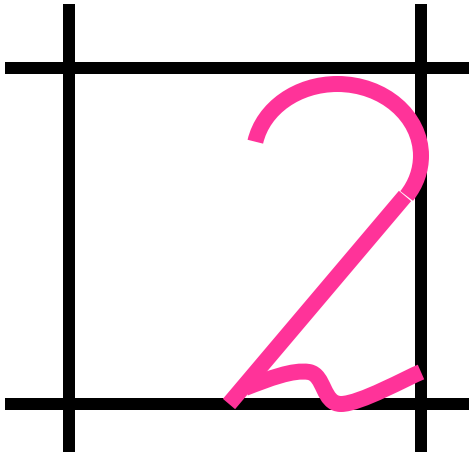

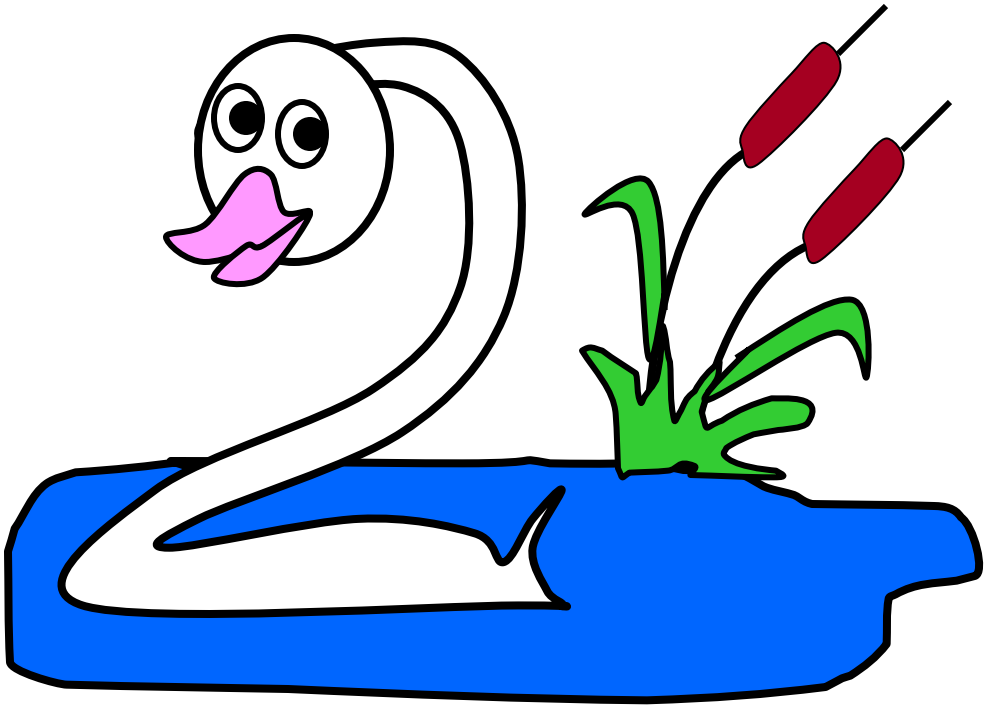

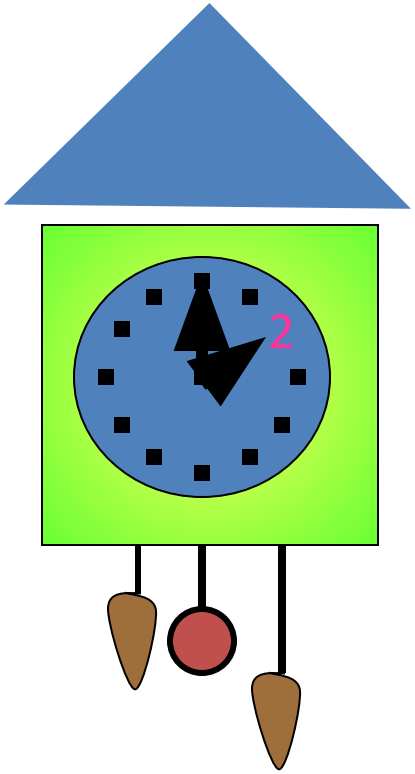

А вот это - цифра два.
Полюбуйся, какова:
Выгибает двойка шею,
Волочится хвост за нею.

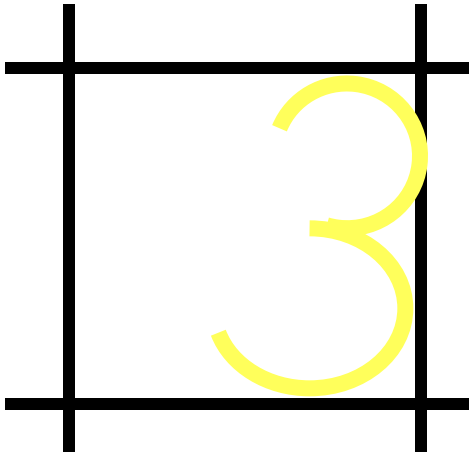

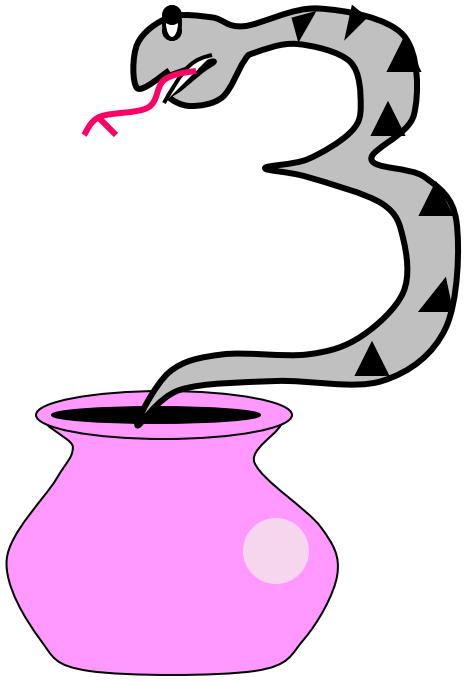

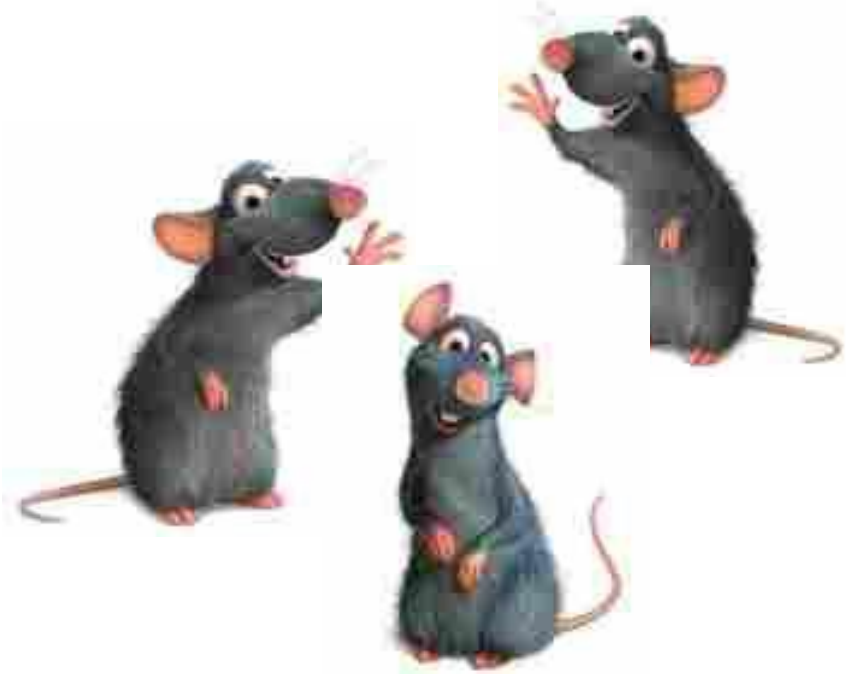

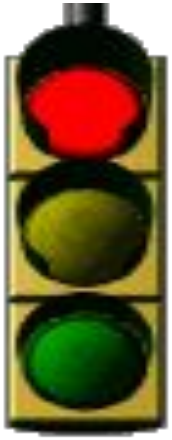

А вот это – посмотри,

Выступает цифра три.

Тройка – третий из значков!

– Состоит из двух крючков.

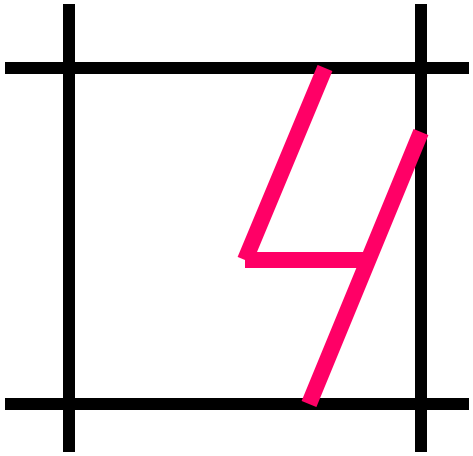

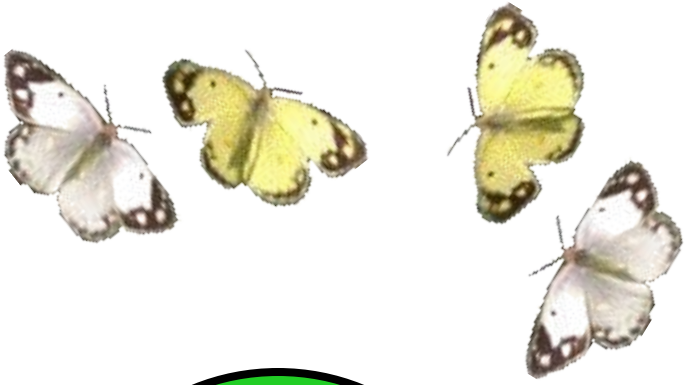

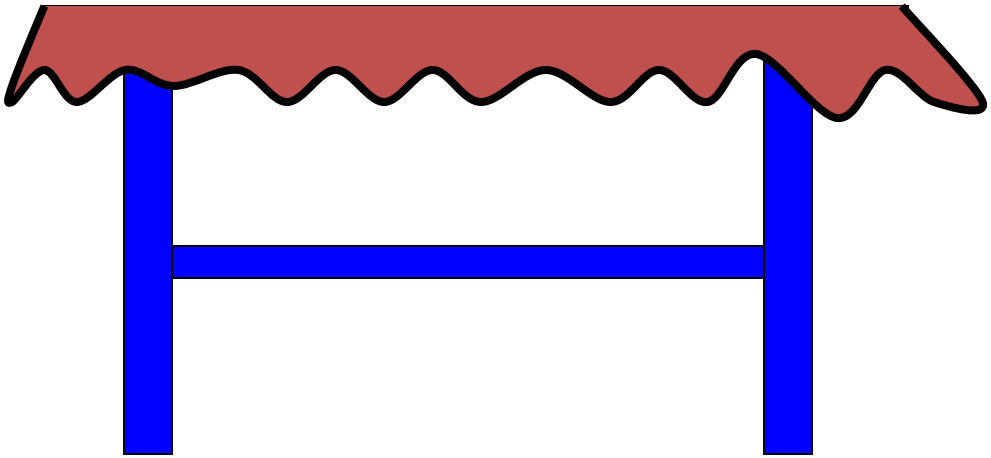

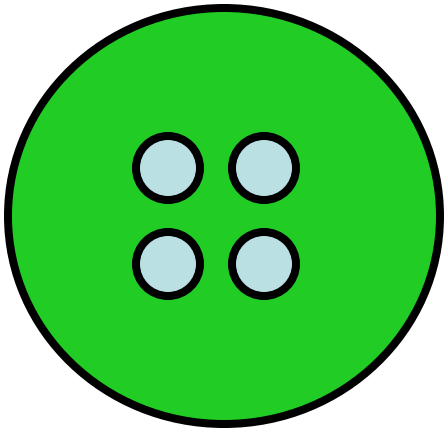

Цифра новая – четыре.
Стол стоит у нас в квартире, Сколько ножек у него?

– У стола у твоего?

А вот это – цифра пять! До пяти легко считать. Каждый пальчик подержи,

Цифру пальчиком скажи.

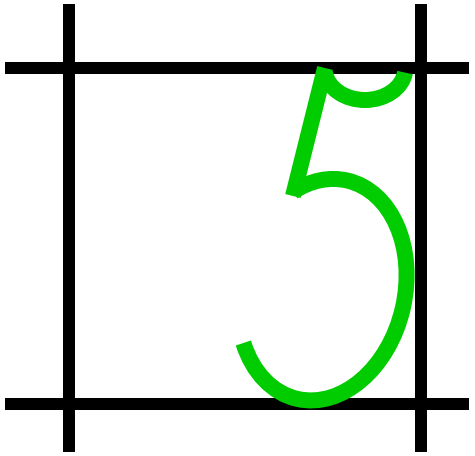

1 2 3 4 5

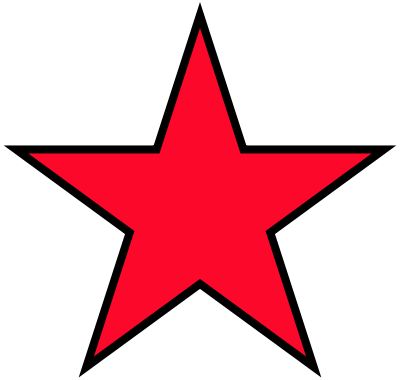

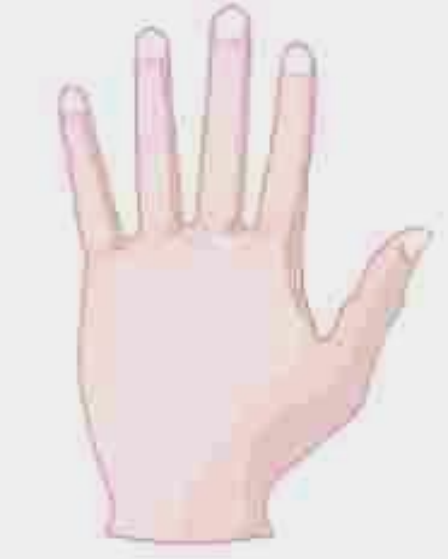

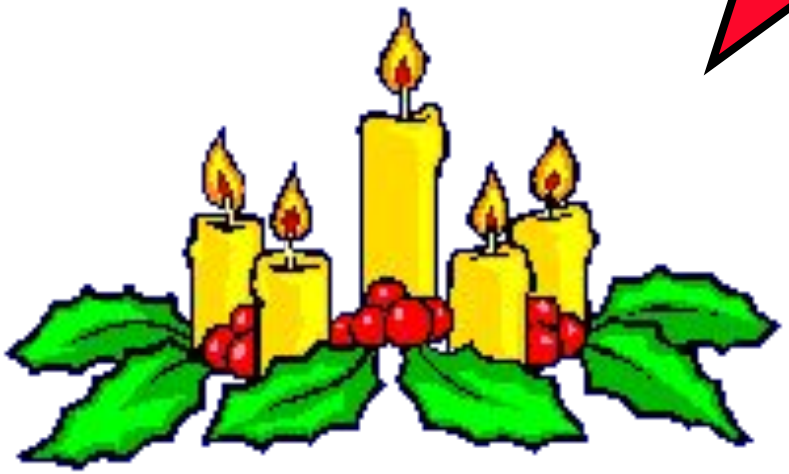

Цифра шесть – дверной замочек:Сверху крюк, внизу кружочек.

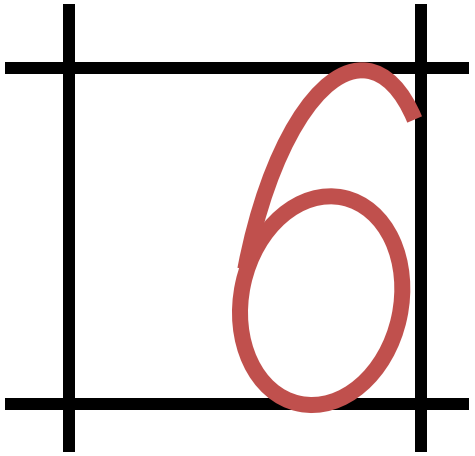

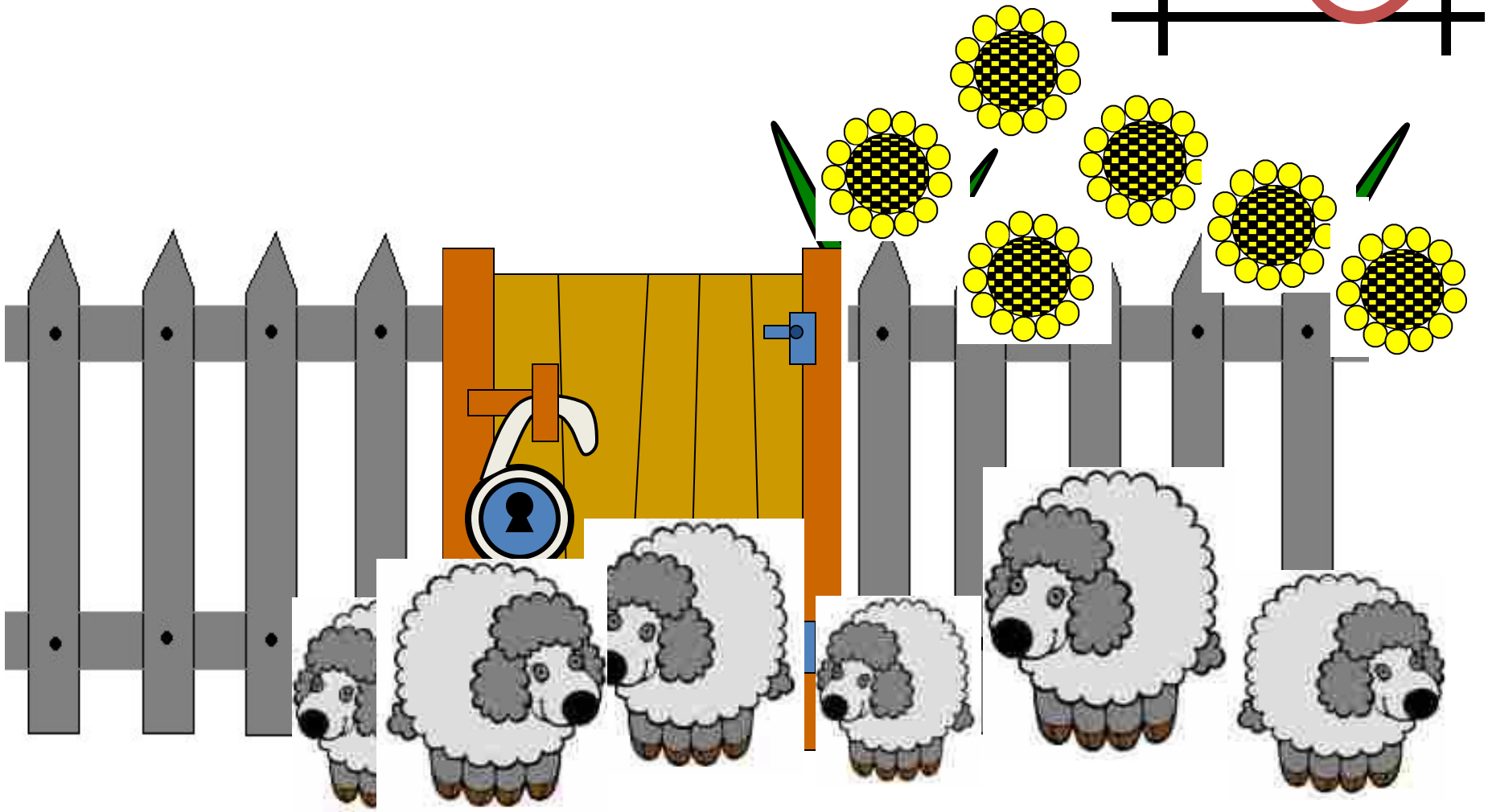

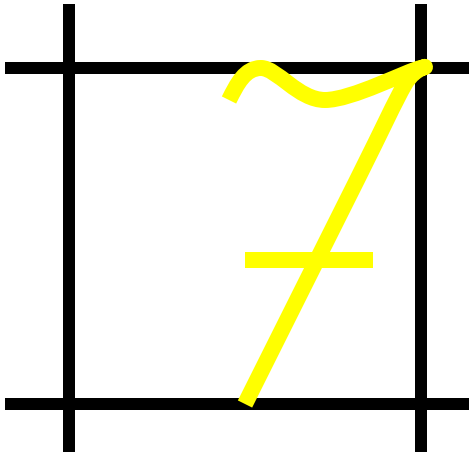

Вот семёрка – кочерга. У неё одна нога.

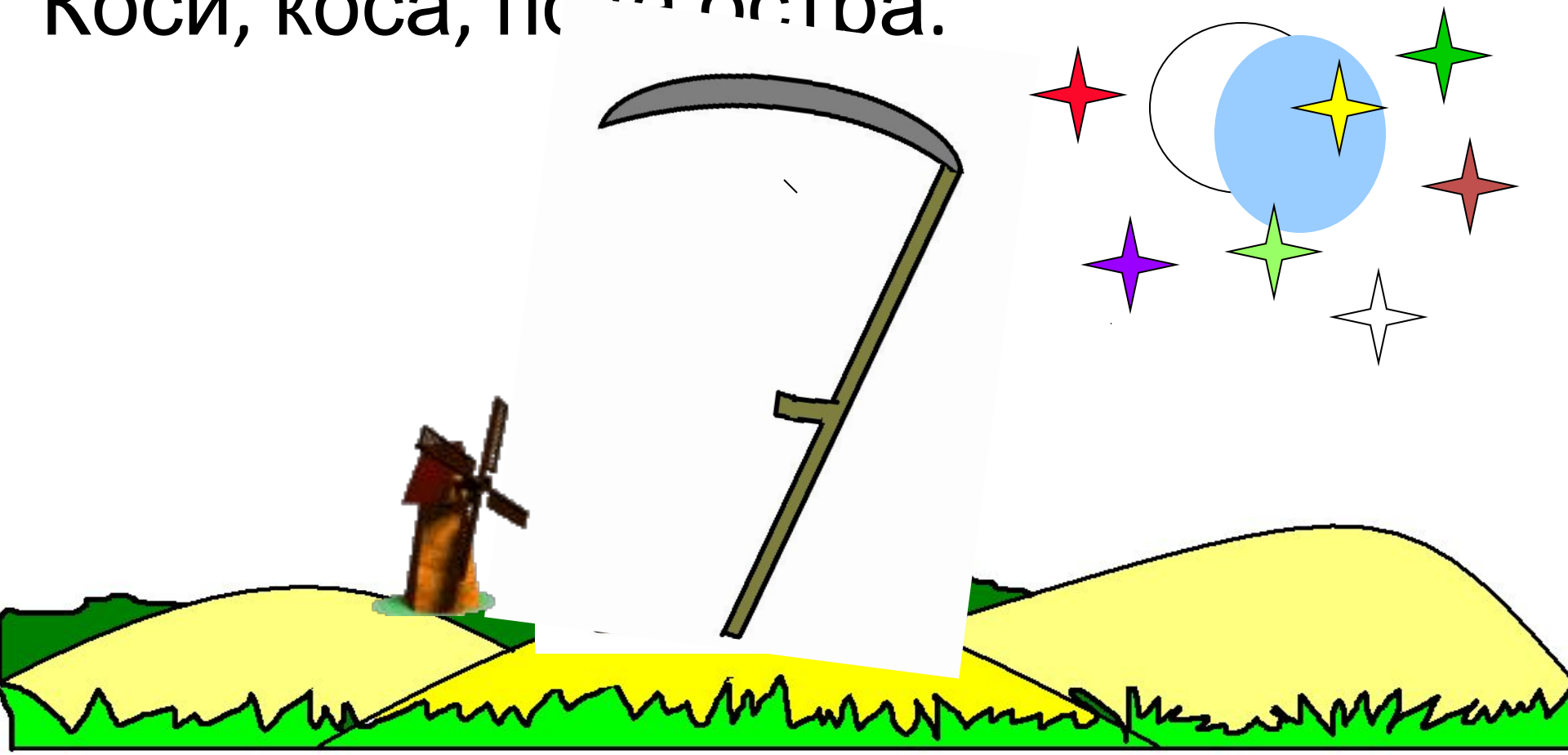

Семь – точно острая коса. Коси, коса, пока остра.

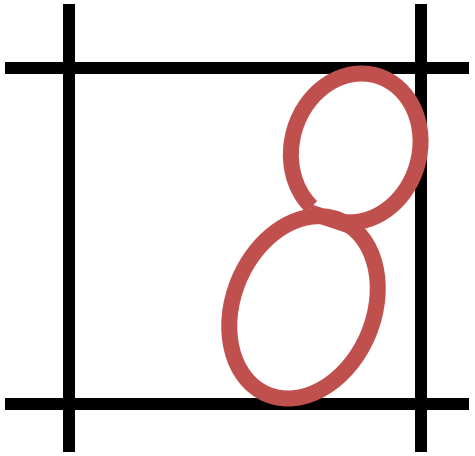

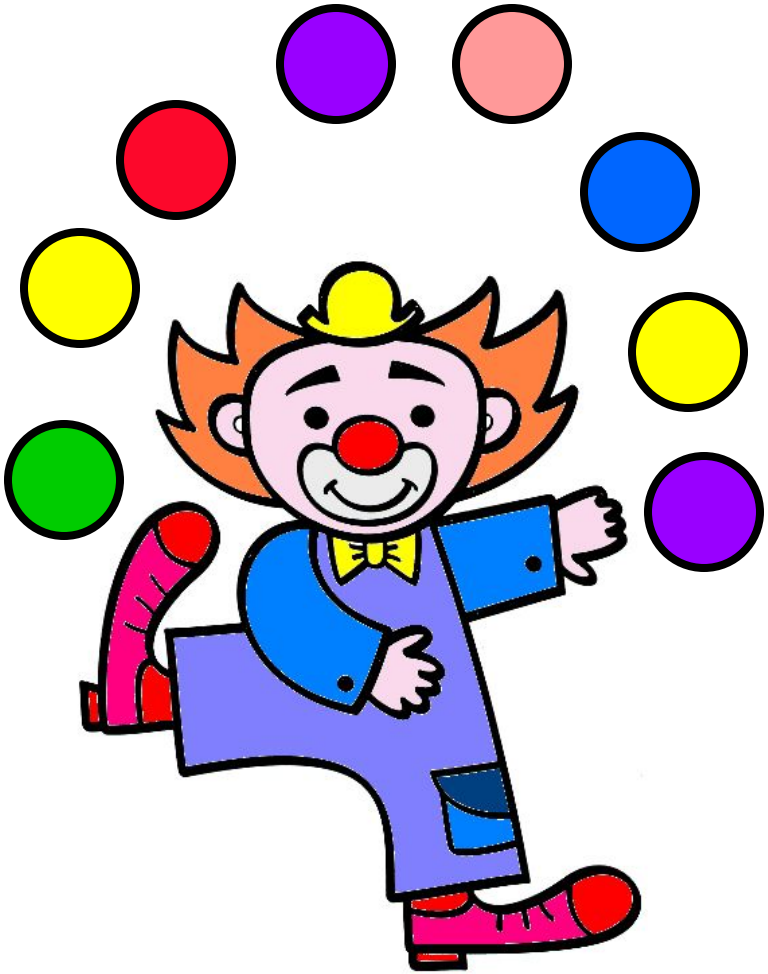

У восьмёрки два кольца

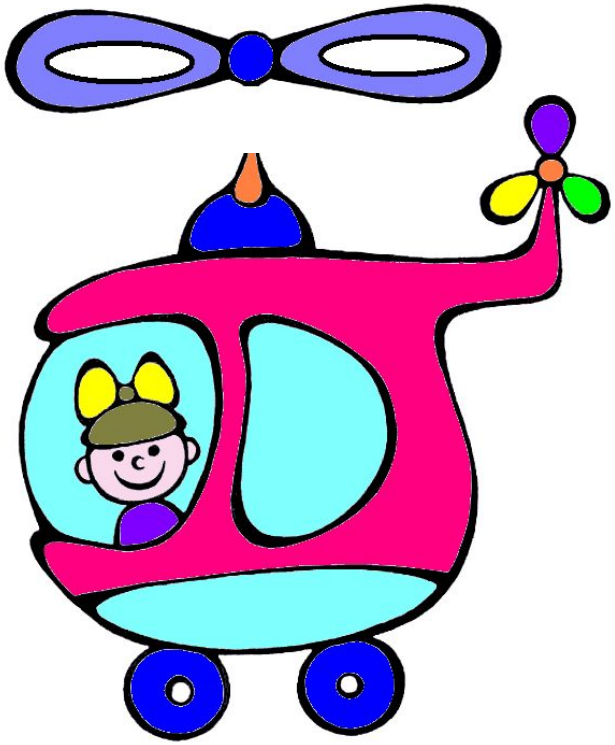

Без начала и конца.

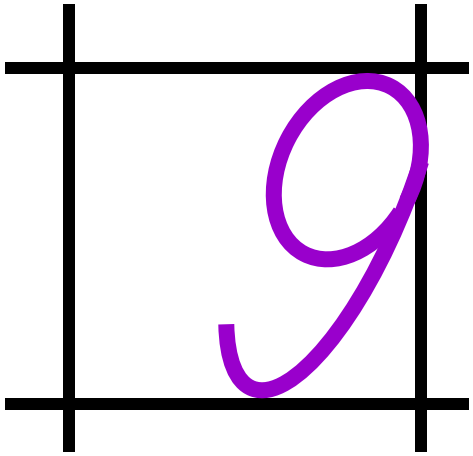

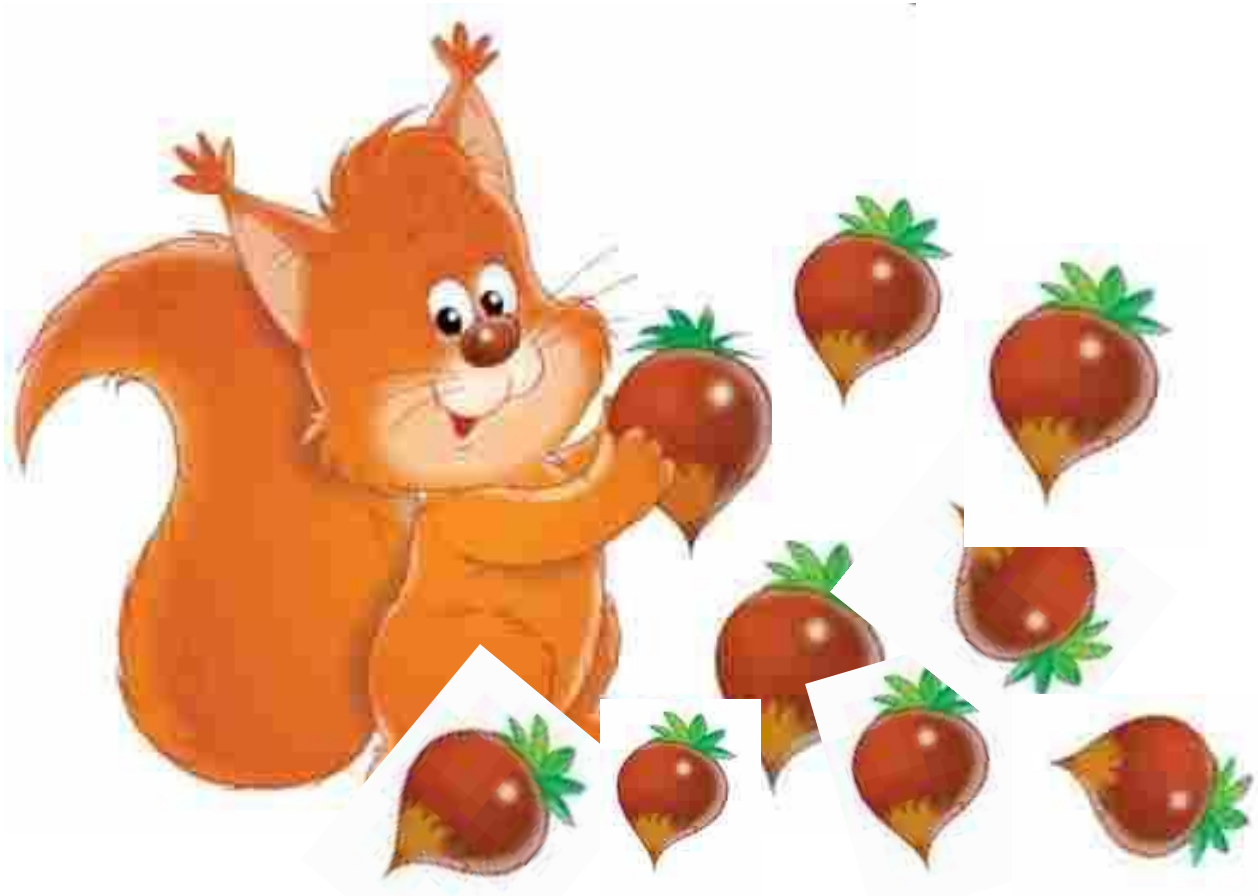

Девять, как и шесть,

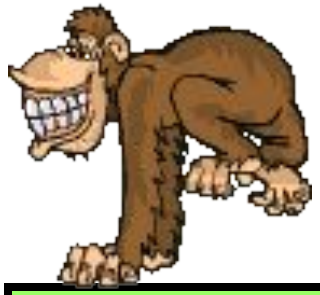

Вглядись.

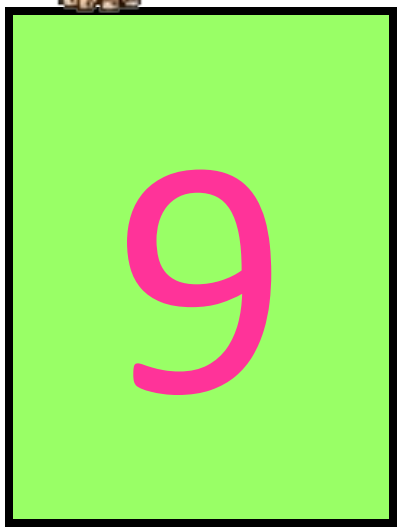

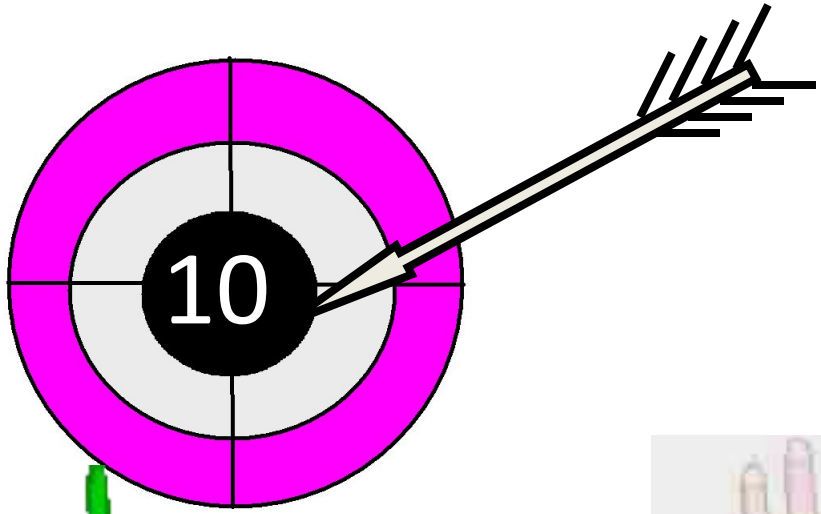

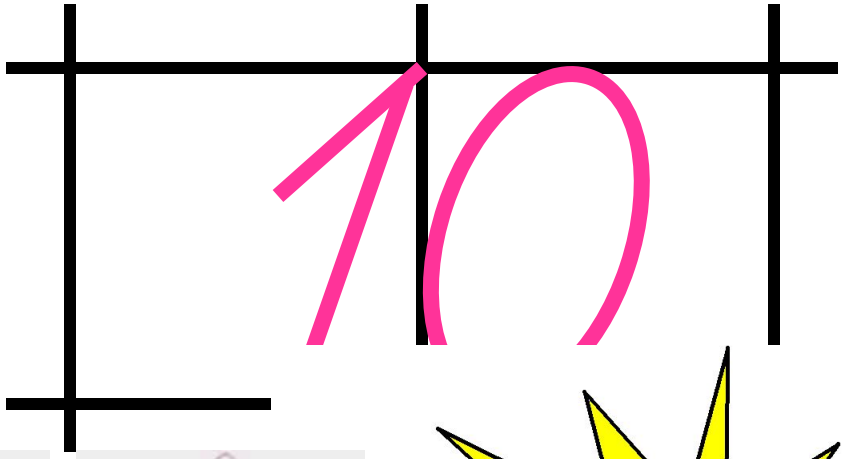

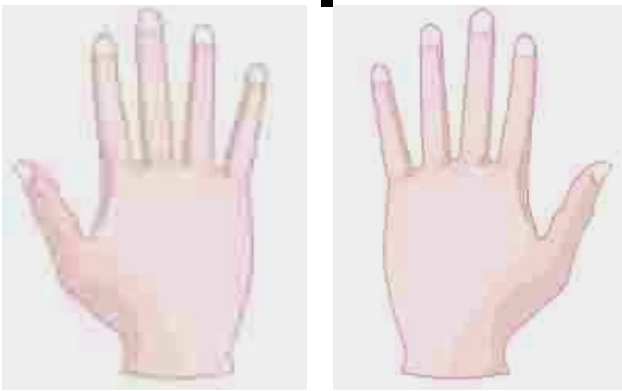

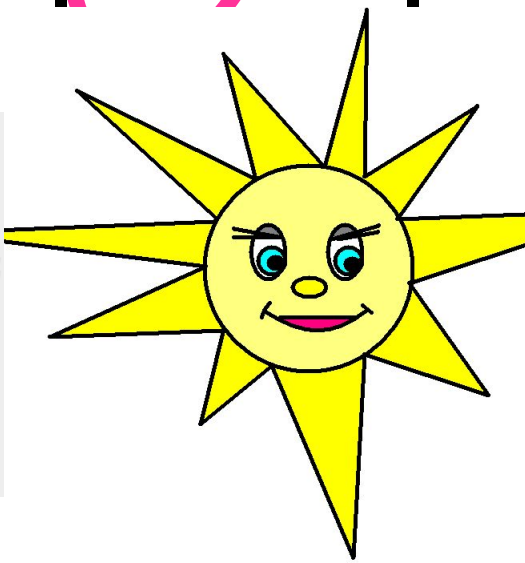

Только хвост не вверх,

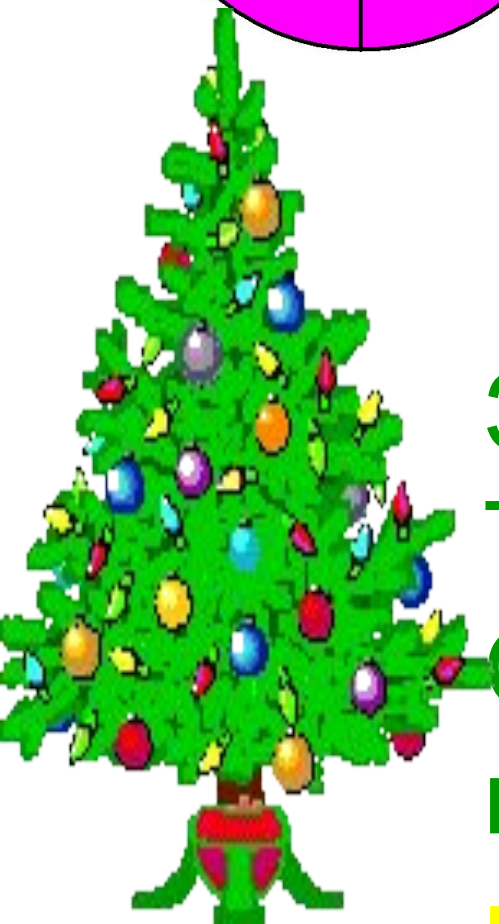

За девятью идёт . .
Ты это знаешь? Молодец!

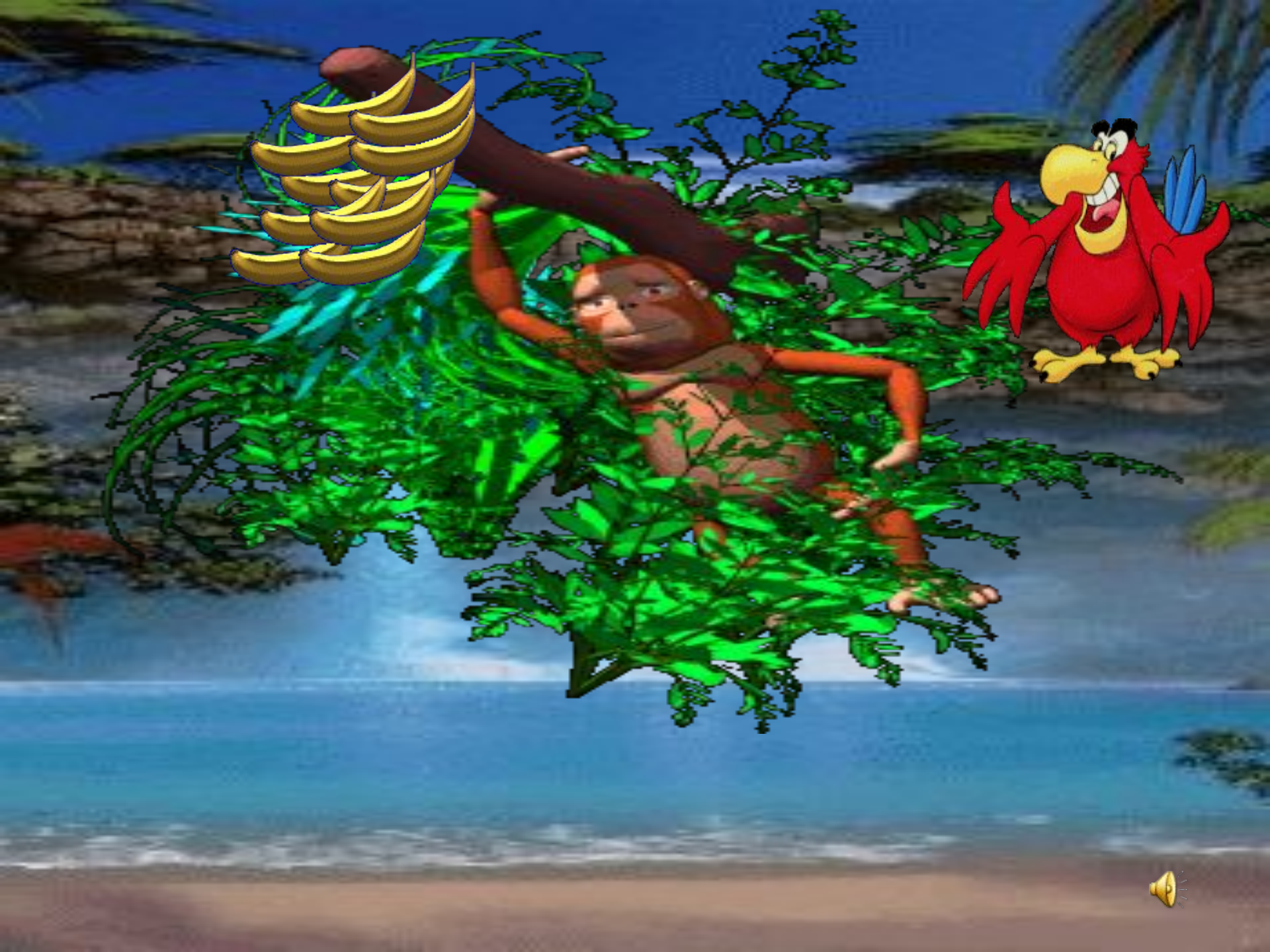

Сочти все пальцы по порядку – И счёту нашему конец

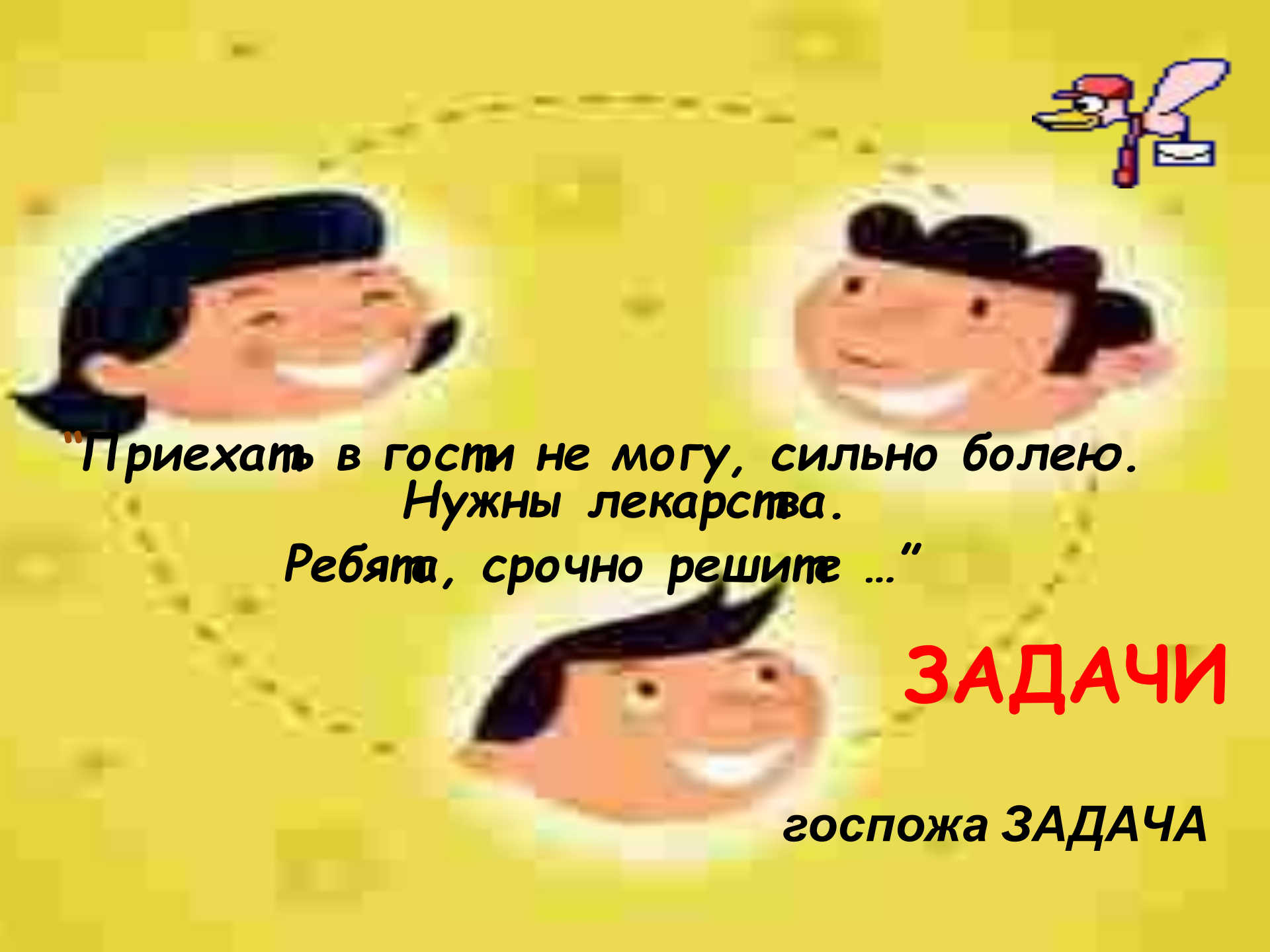

"Приехать в гости не могу, сильно болею.
Нужны лекарства.
Ребята, срочно решите ..."

ЗАДАЧИ

госпожа ЗАДАЧА

Выбери правильный ответ

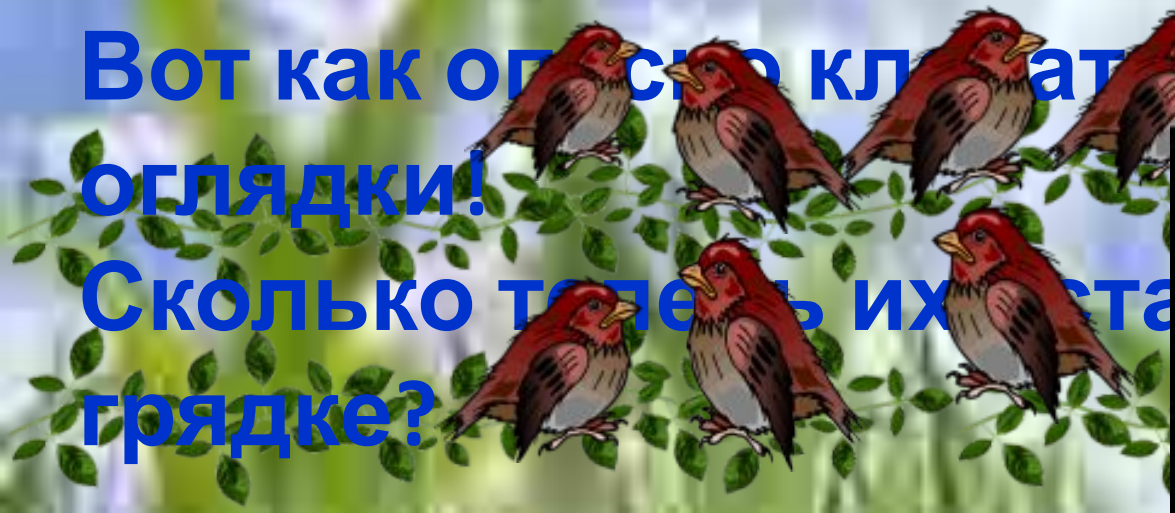

7 воробьев спустились на грядки,
Скачут и что - то клюют без оглядки.
Котик - хитрюга внезапно подкрался,
Мигом схватил одного и умчался.
Вот как опасно клевать без оглядки!
Сколько теперь их осталось на грядке?

0

6

5

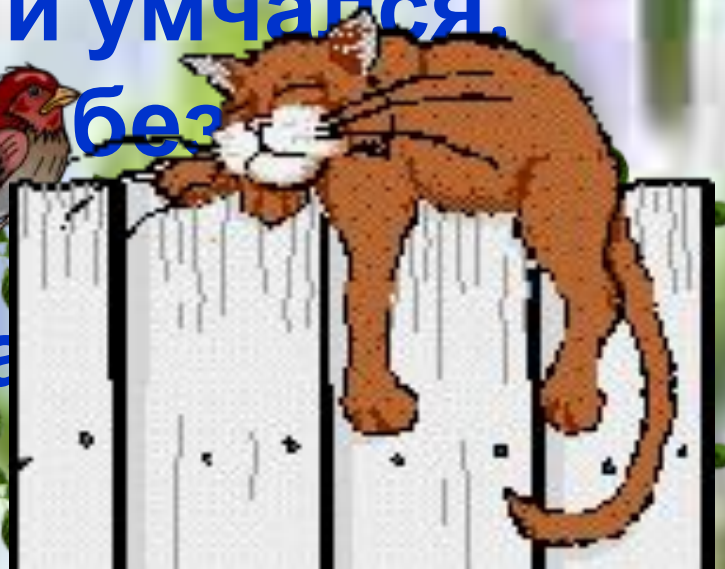

Выбери правильный ответ

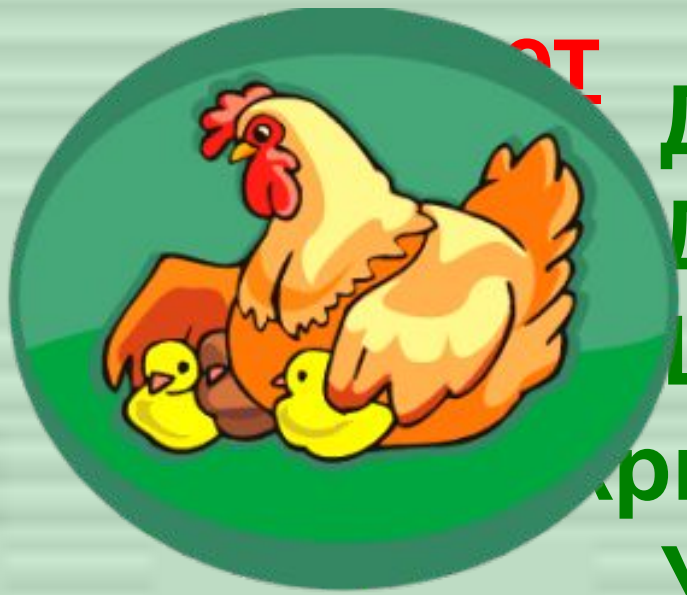

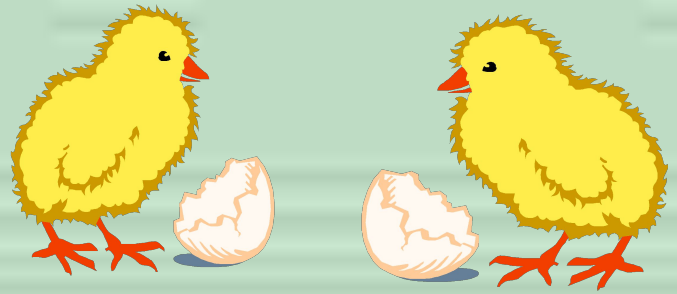

Два цыплёнка стоят,
Два в скорлупке сидят,
Шесть яиц под крылом
У наседки лежат.
Сосчитай поточней,
Отвечай поскорей:
Сколько будет цыплят
У наседки моей?

9

10

8

Сидят три барана, против каждого барана - два барана, много ль всех?

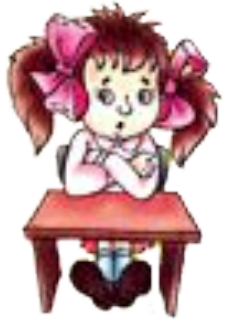

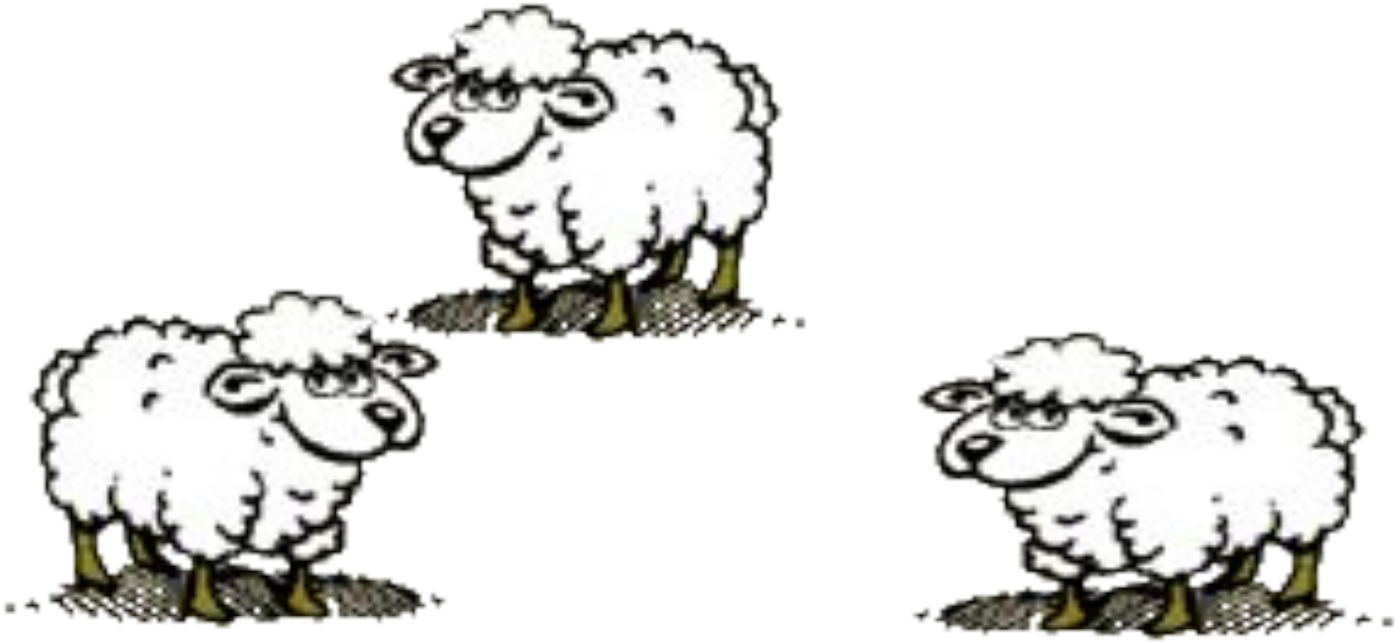

Ответ: **3 барана.**

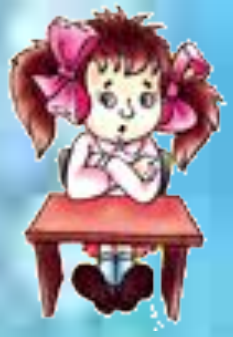

В комнате горело 50 свечей, 20 из них задули. Сколько останется?

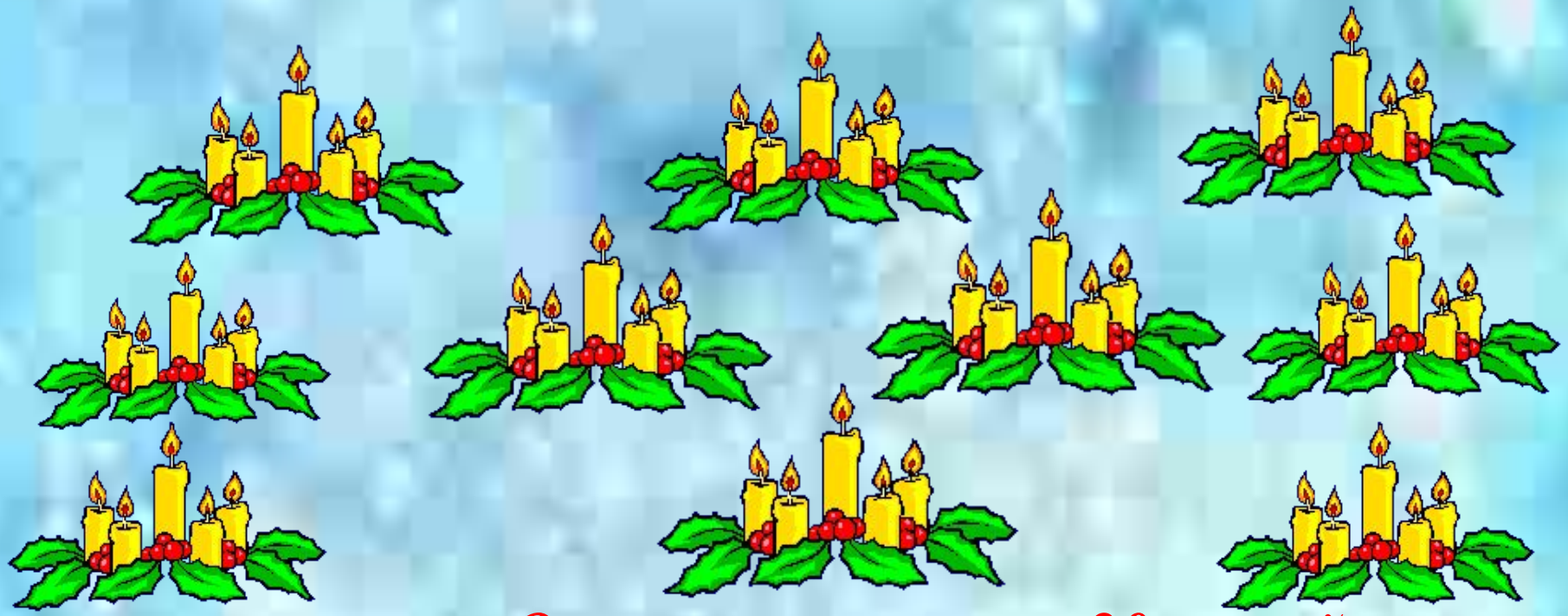

Ответ: останется 20 свечей, остальные сгорят, а задутые свечи не сгорят полностью.

Учимся устанавливать закономерности

Из нижней части экрана выбери картинки, которые соответствуют картинкам вверху.

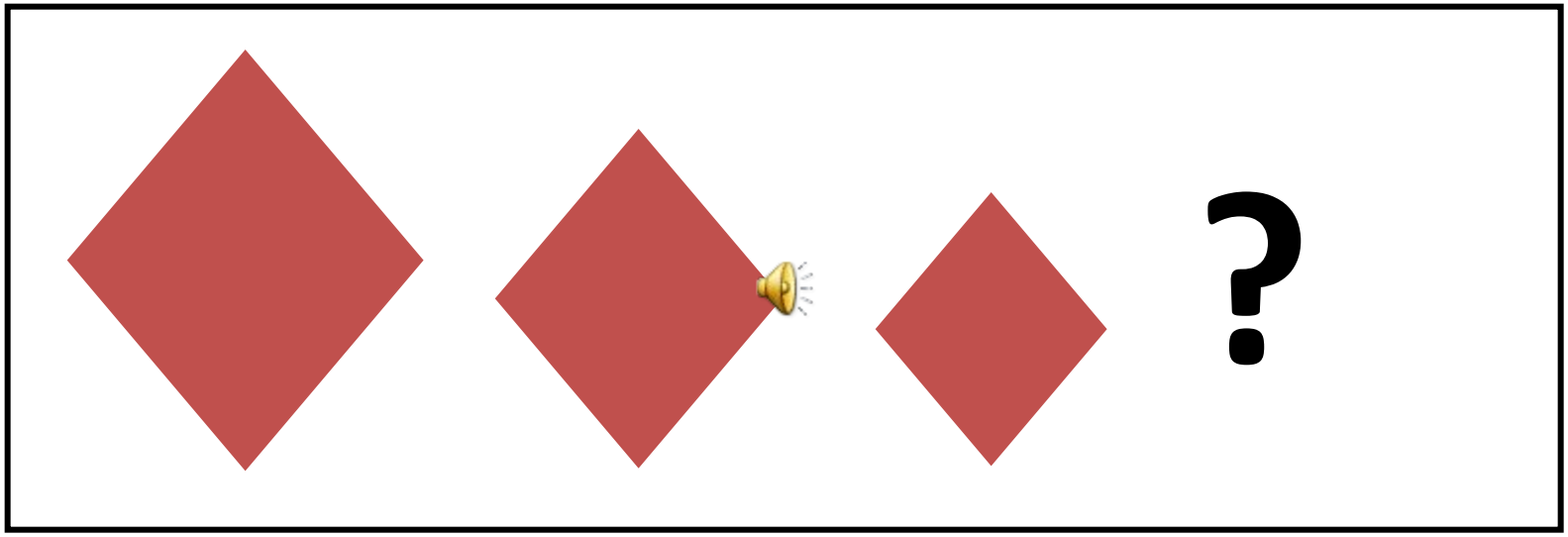

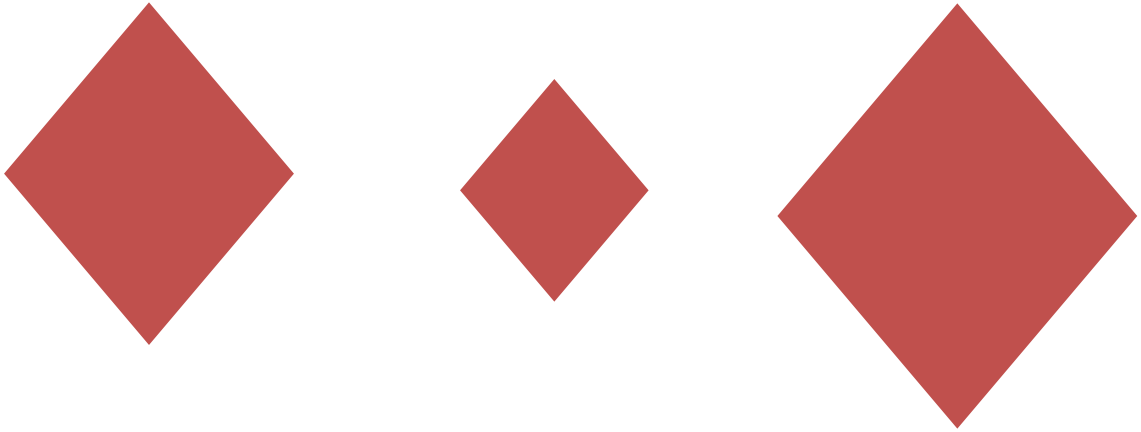

Учимся устанавливать закономерности

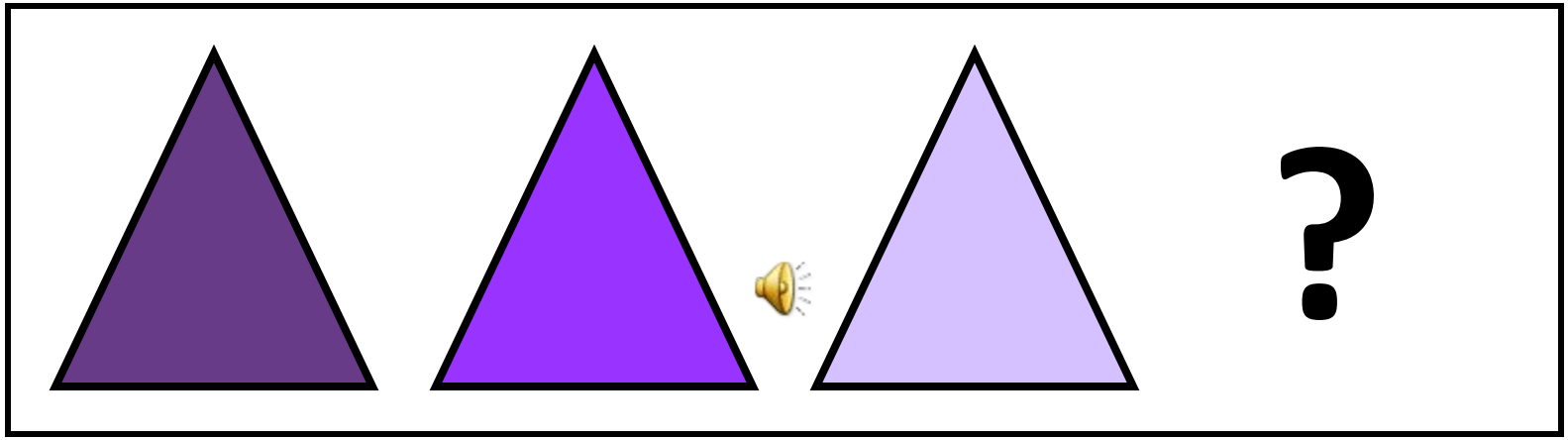

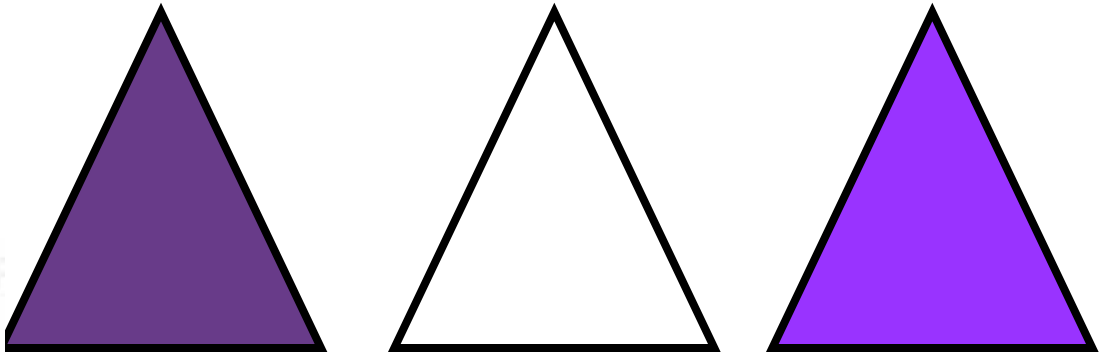

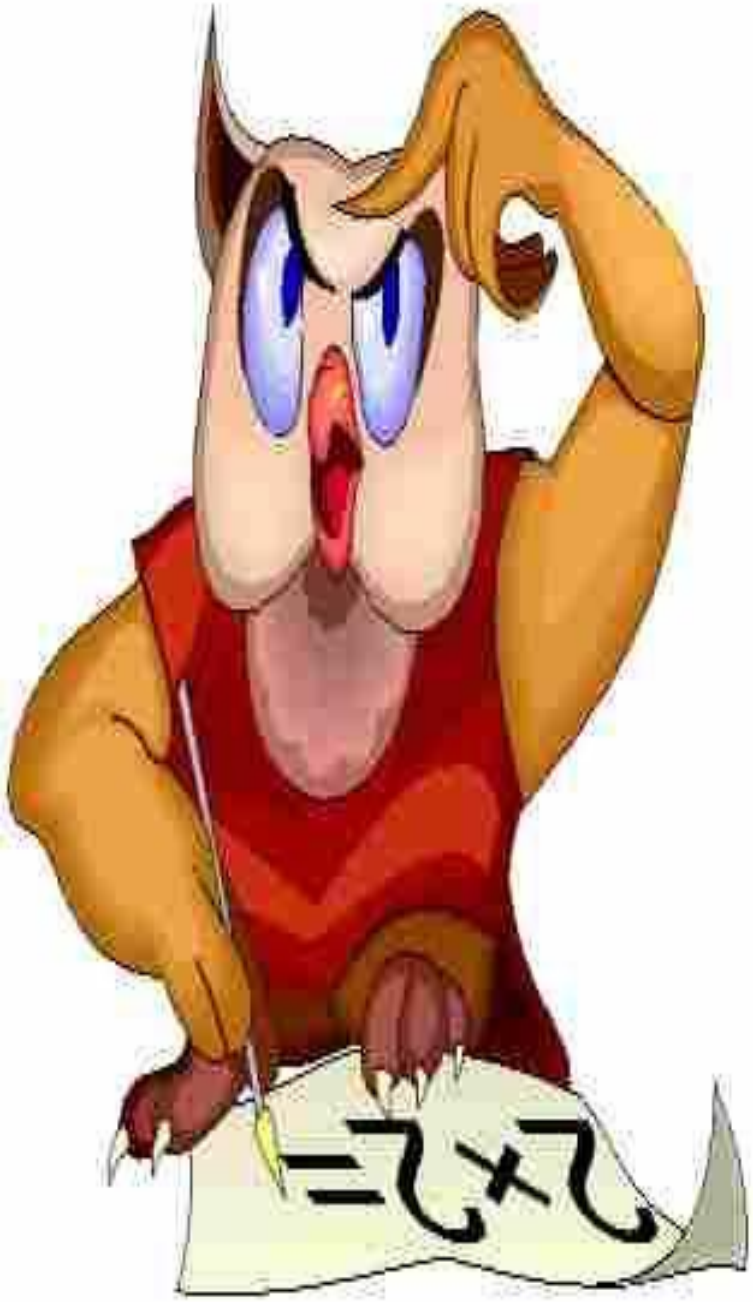

Из нижней части экрана выбери картинки, которые соответствуют картинкам вверху.

Математика повсюду!
Только глазом поведешь –
И примеров разных уйму
Ты вокруг себя найдешь!
Тут везде идет работа:
Все подсчитывают что – то,
Всюду можно услыхать:
Раз, два, три, четыре, пять!
И прекрасна, и сильна
МАТЕМАТИКИ
страна!