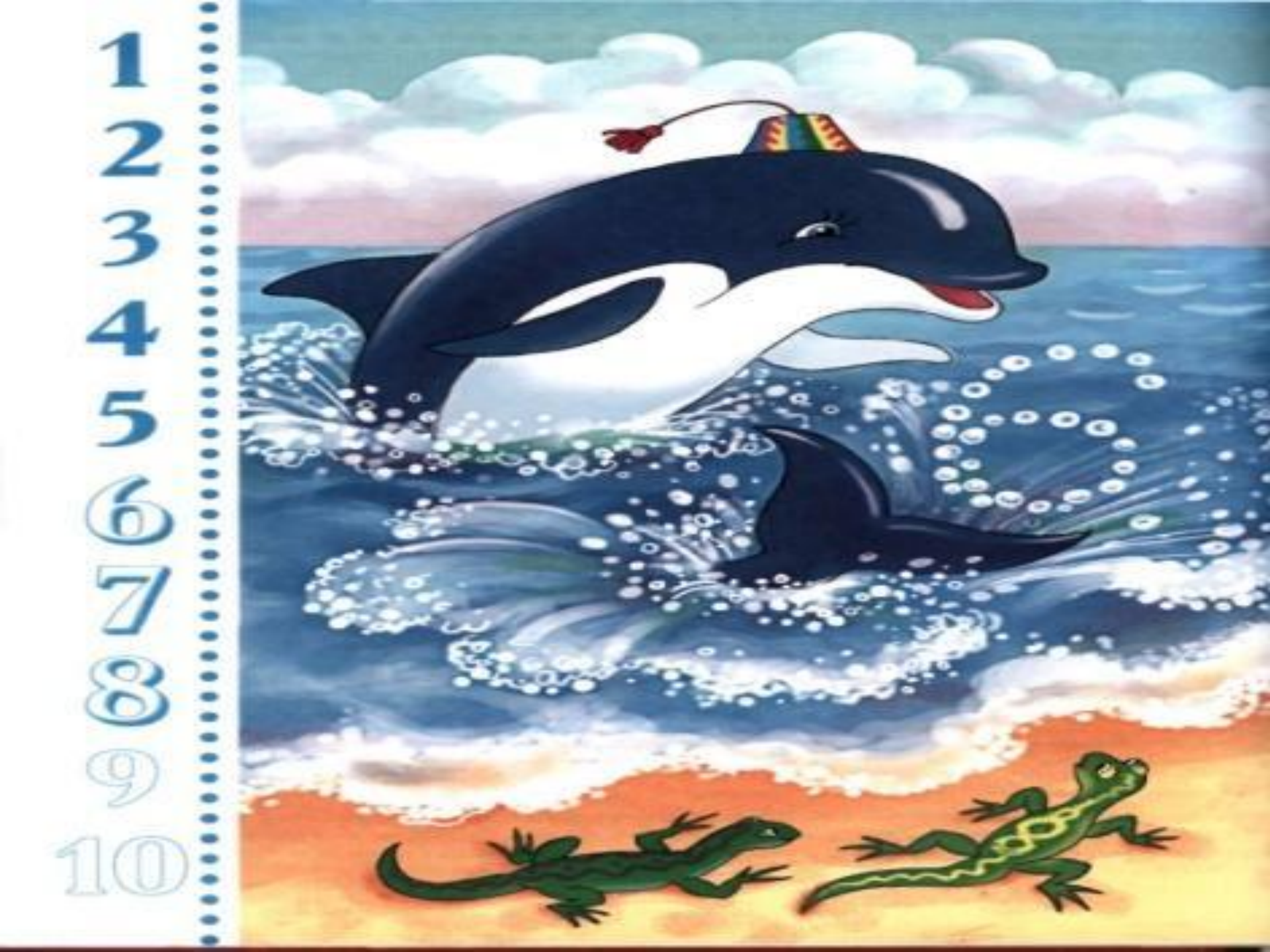
1
2
3
4
5
6
7
8
9
10

Обведи морских жителей по точкам.

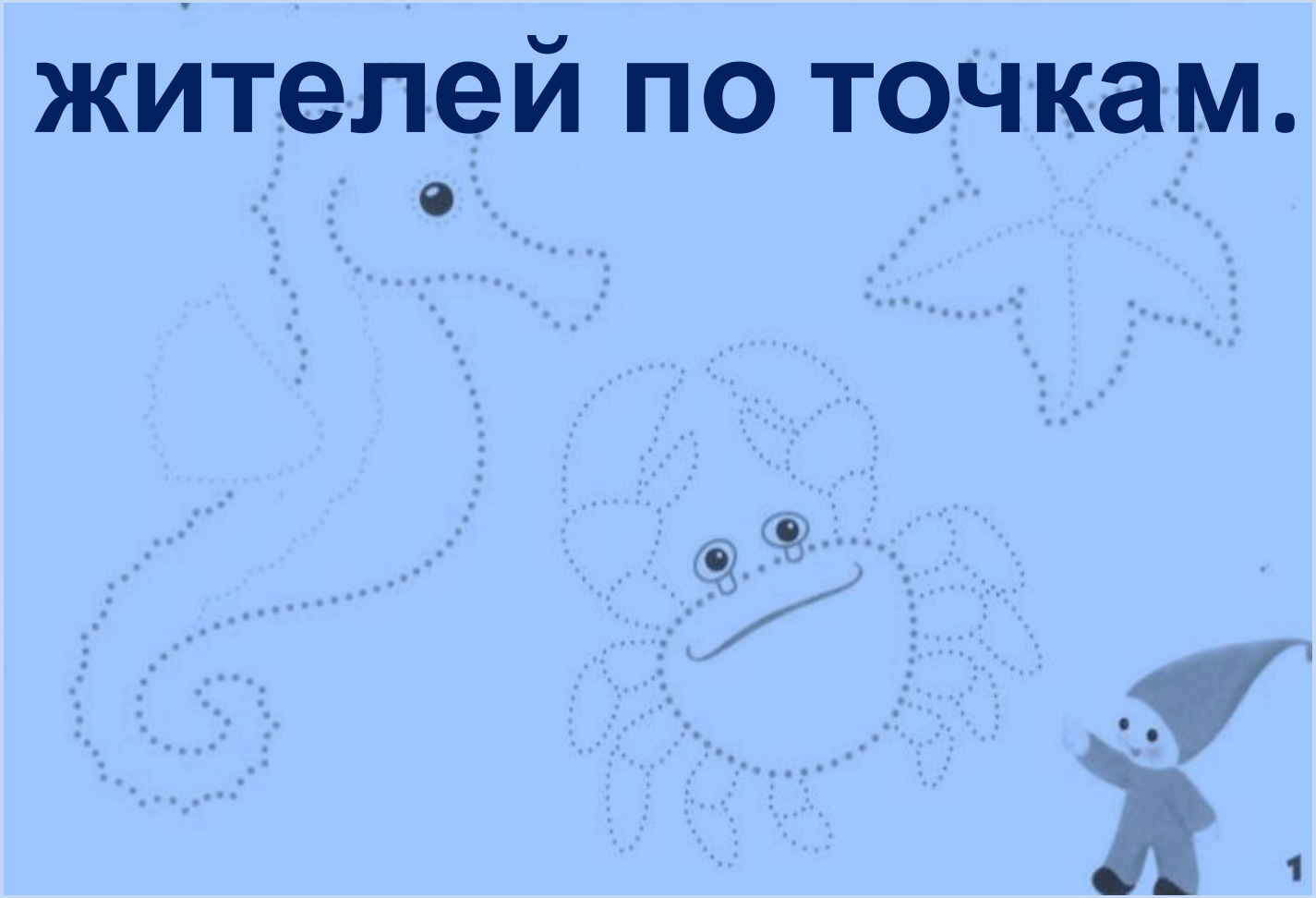

Сколько рыбок плывёт налево и направо?

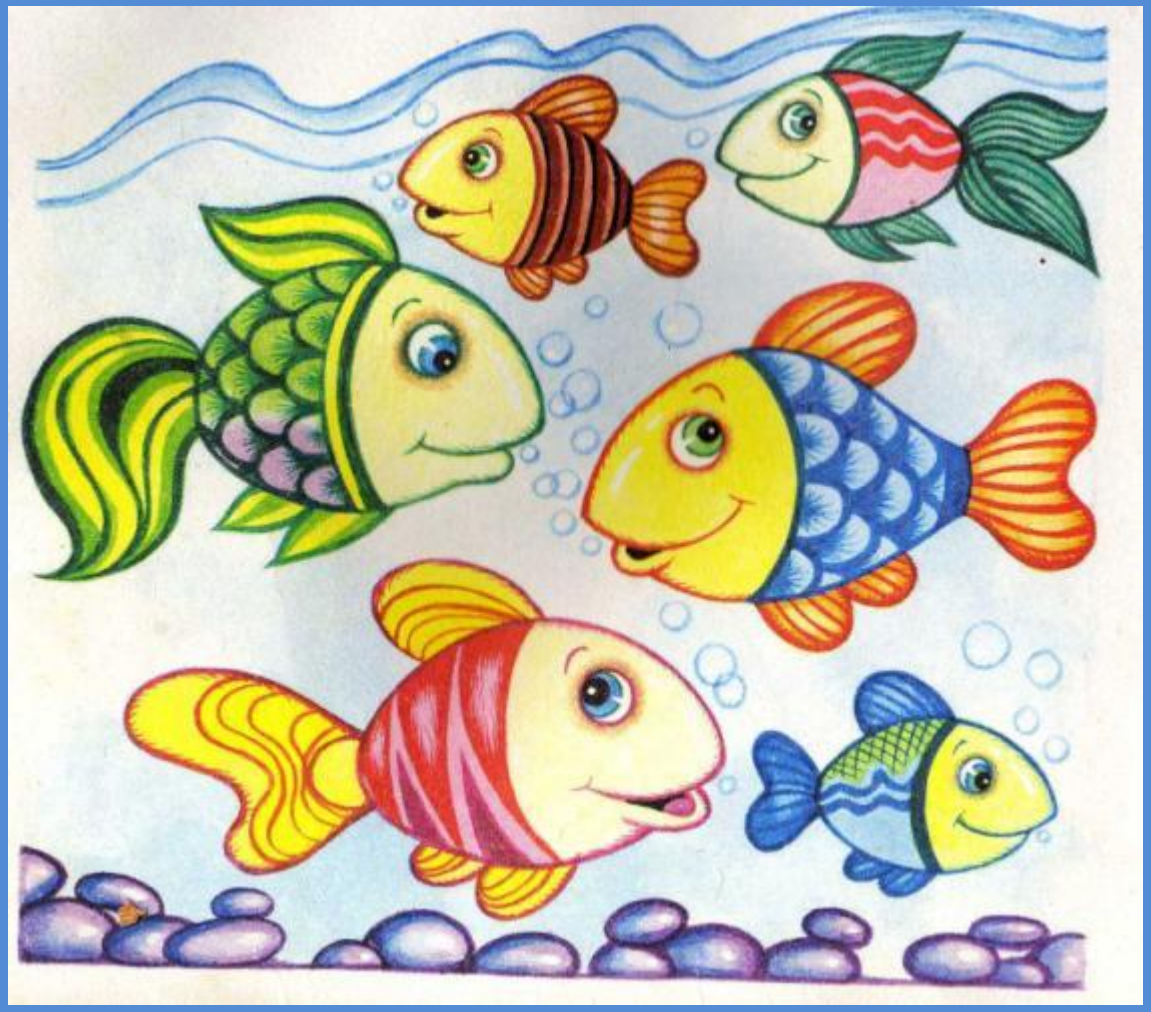

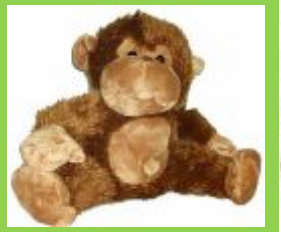

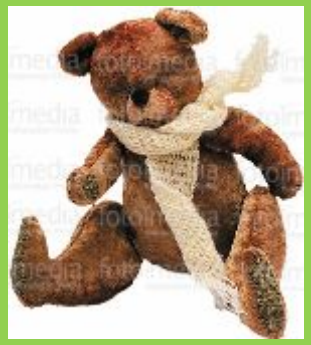

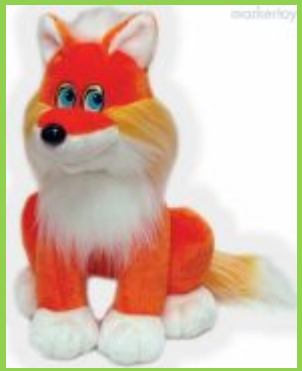

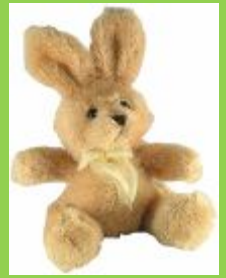

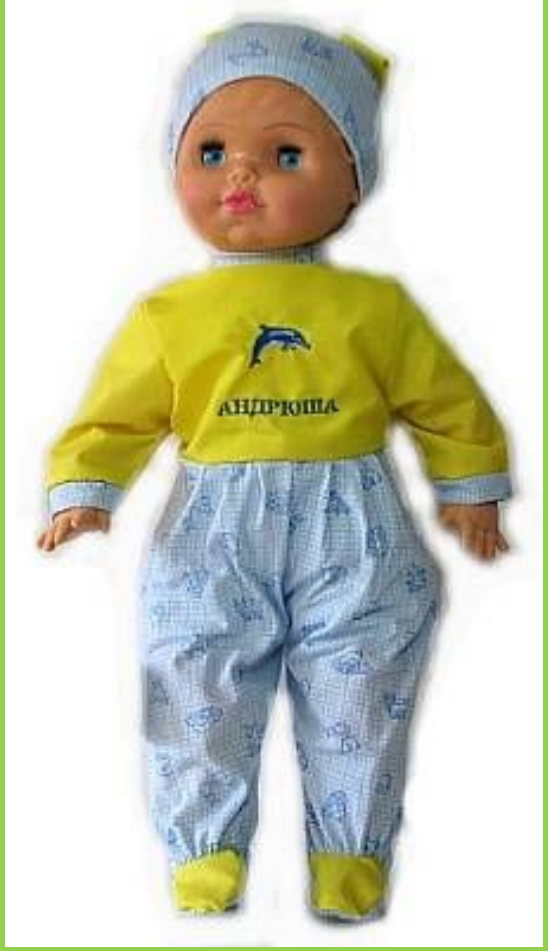

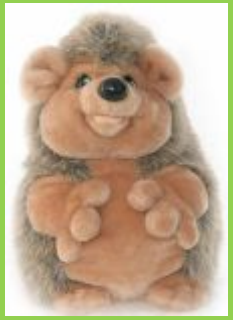

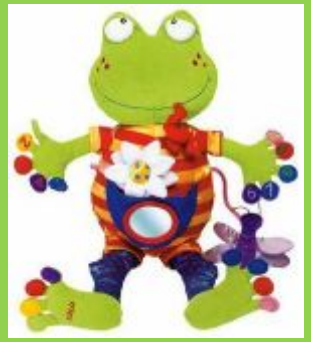

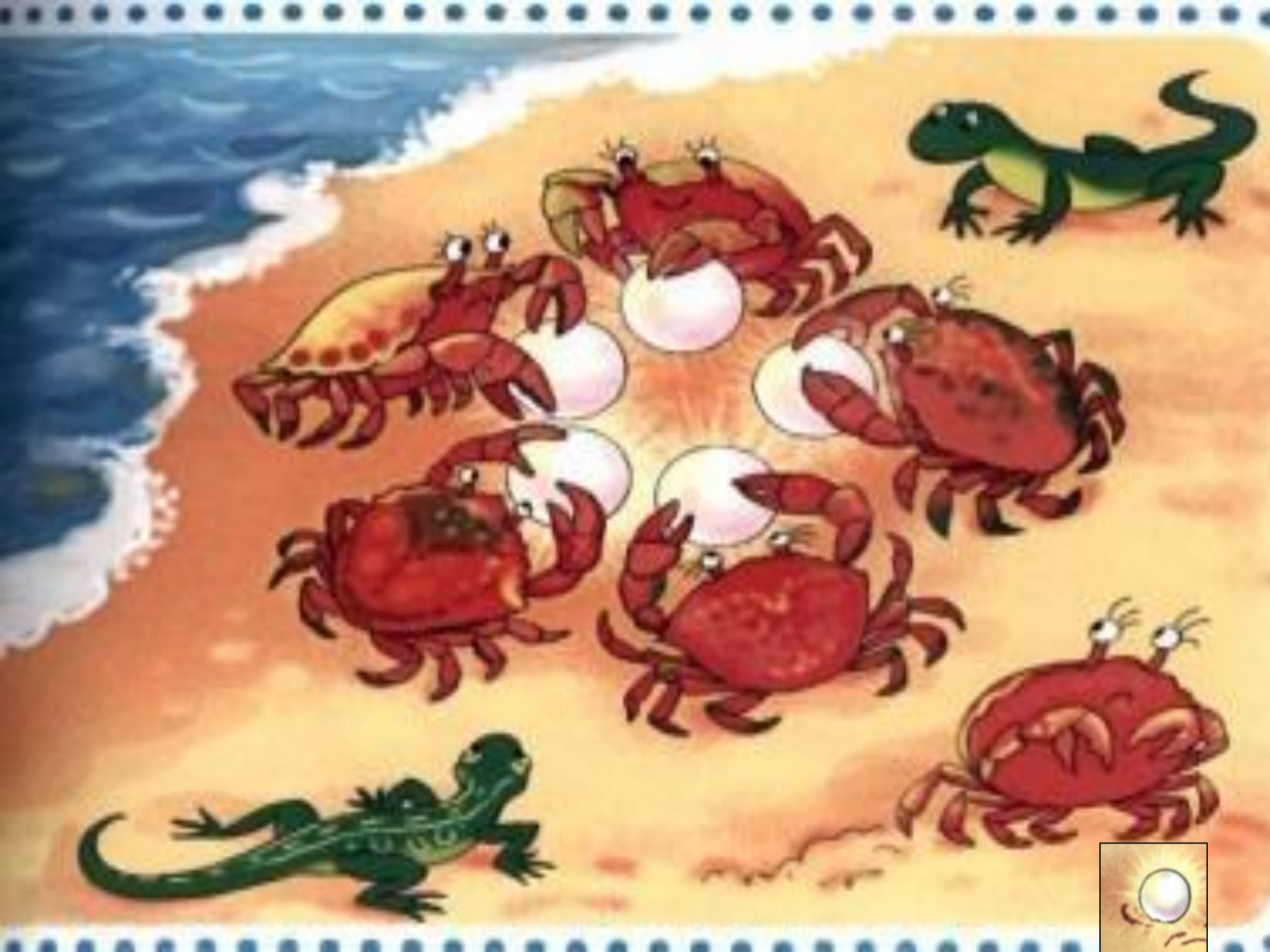

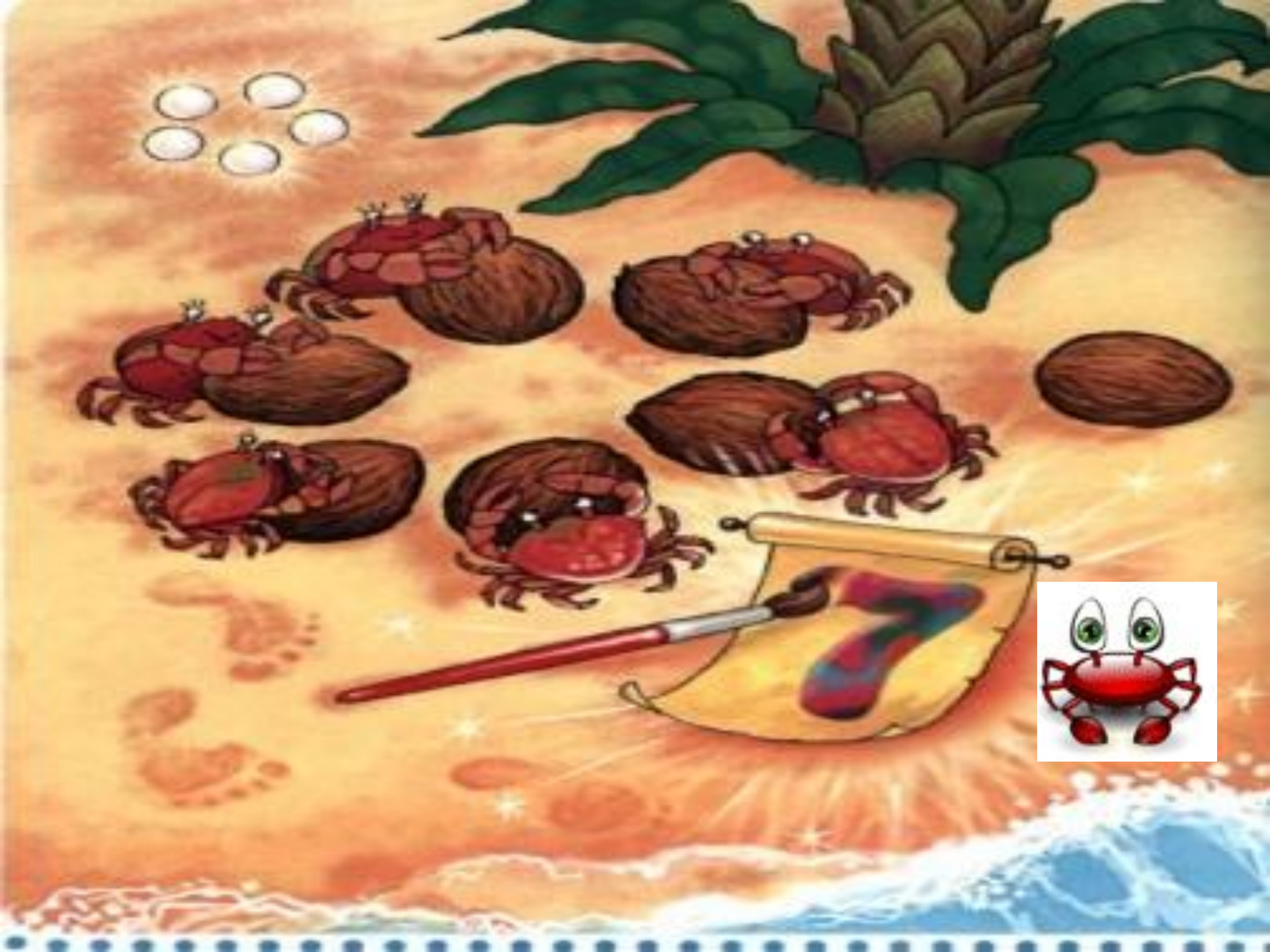

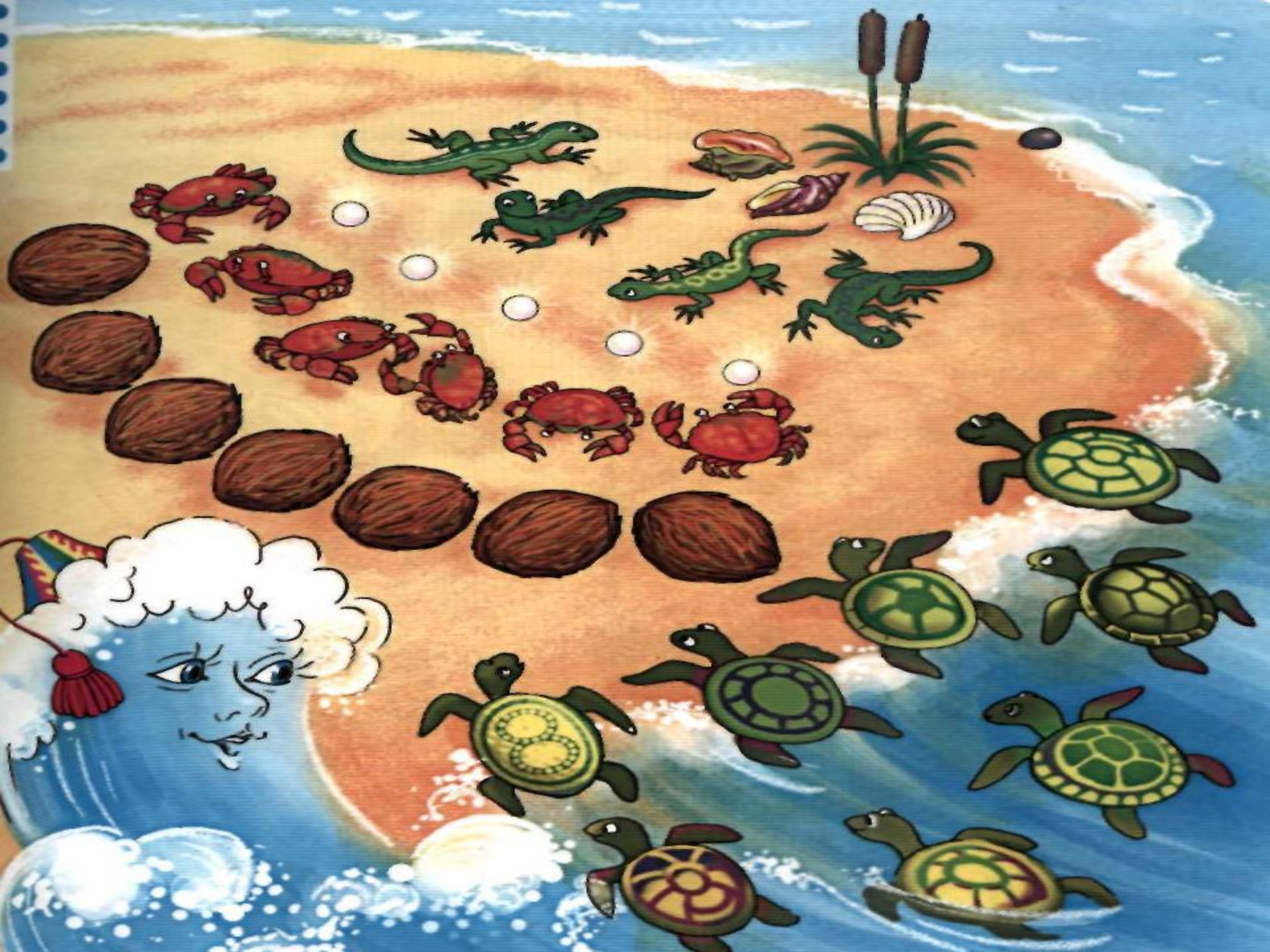

Расставил Андрюшка
В два ряда игрушки.
Рядом с мартышкой-
Плюшевый мишка.
Вместе с лисой-
Зайка косой.
Следом за ними-
Ёж и лягушка.
Сколько игрушек
Расставил Андрюшка?

Игра «Море волнуется – раз…"

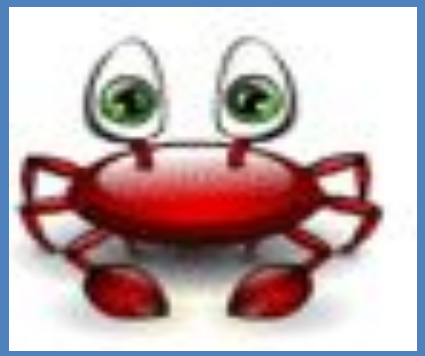

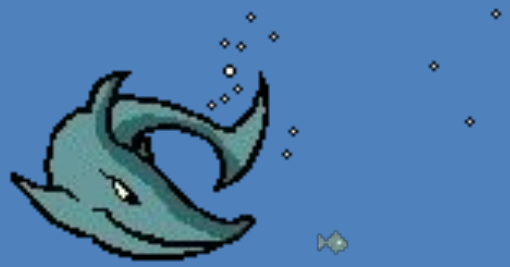

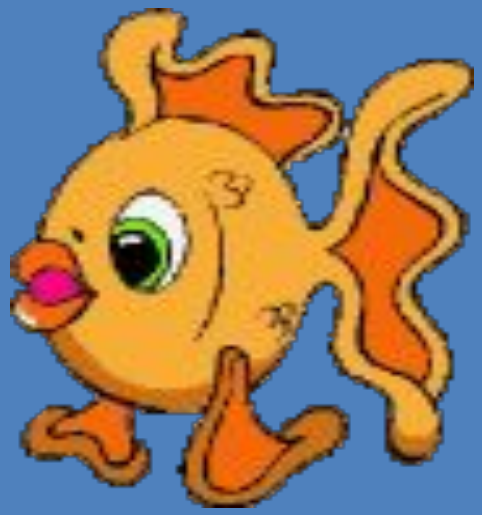

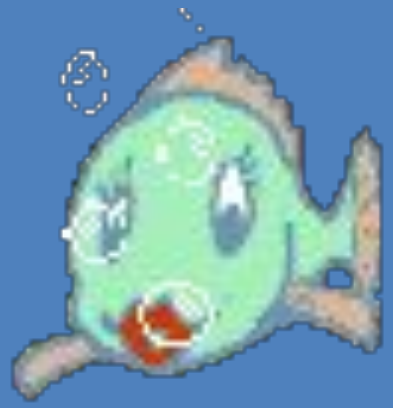

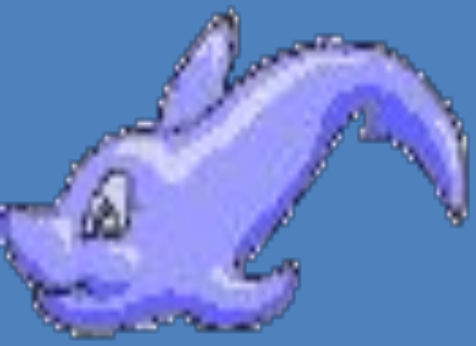

1 Нарисуй под картинкой столько палочек, сколько предметов на картинке. Соедини с нужным числом.

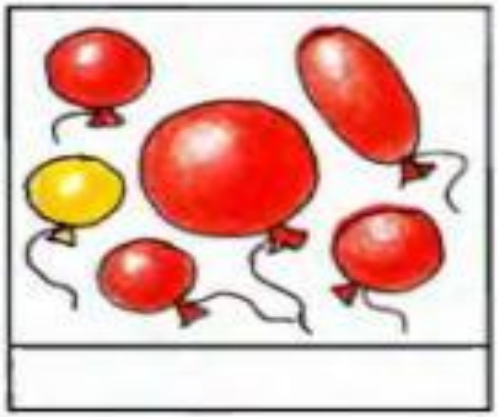

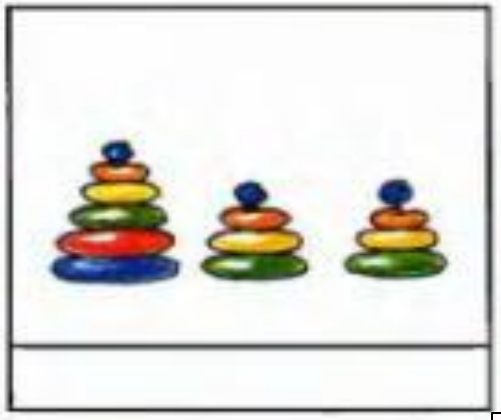

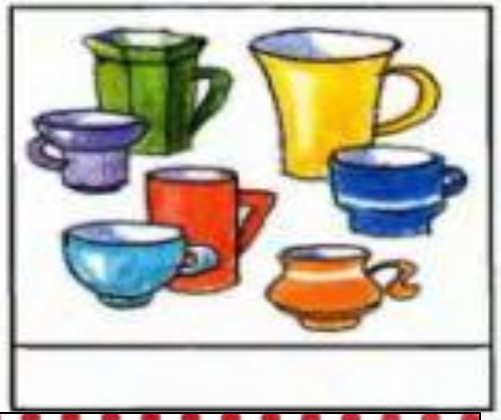

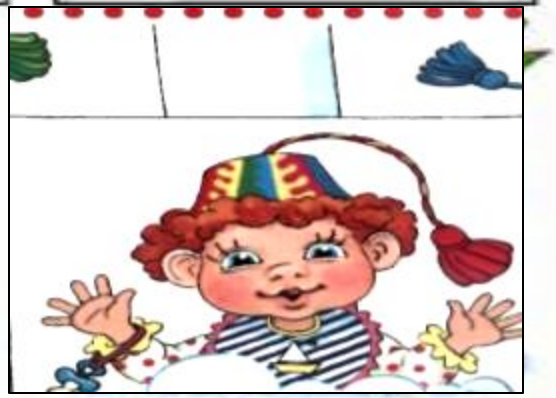

1	2	3	4	5	6	7

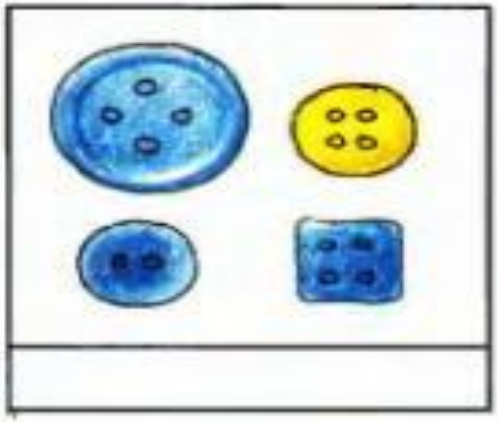

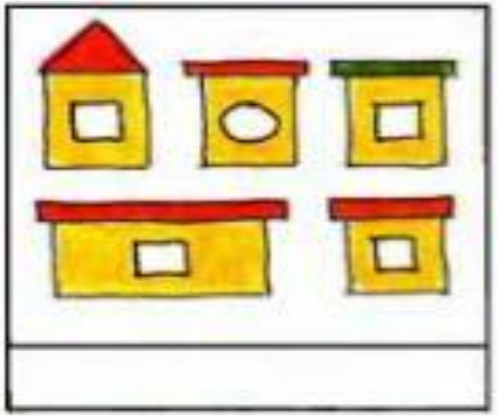

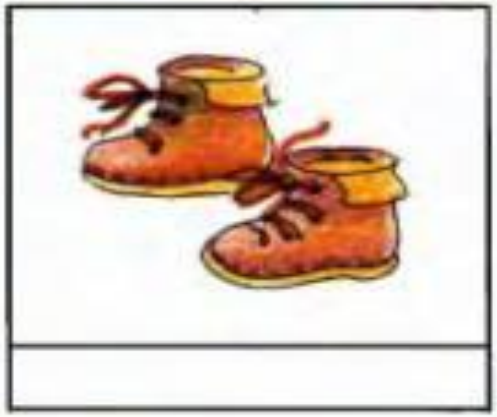

Помогите крабам встретиться

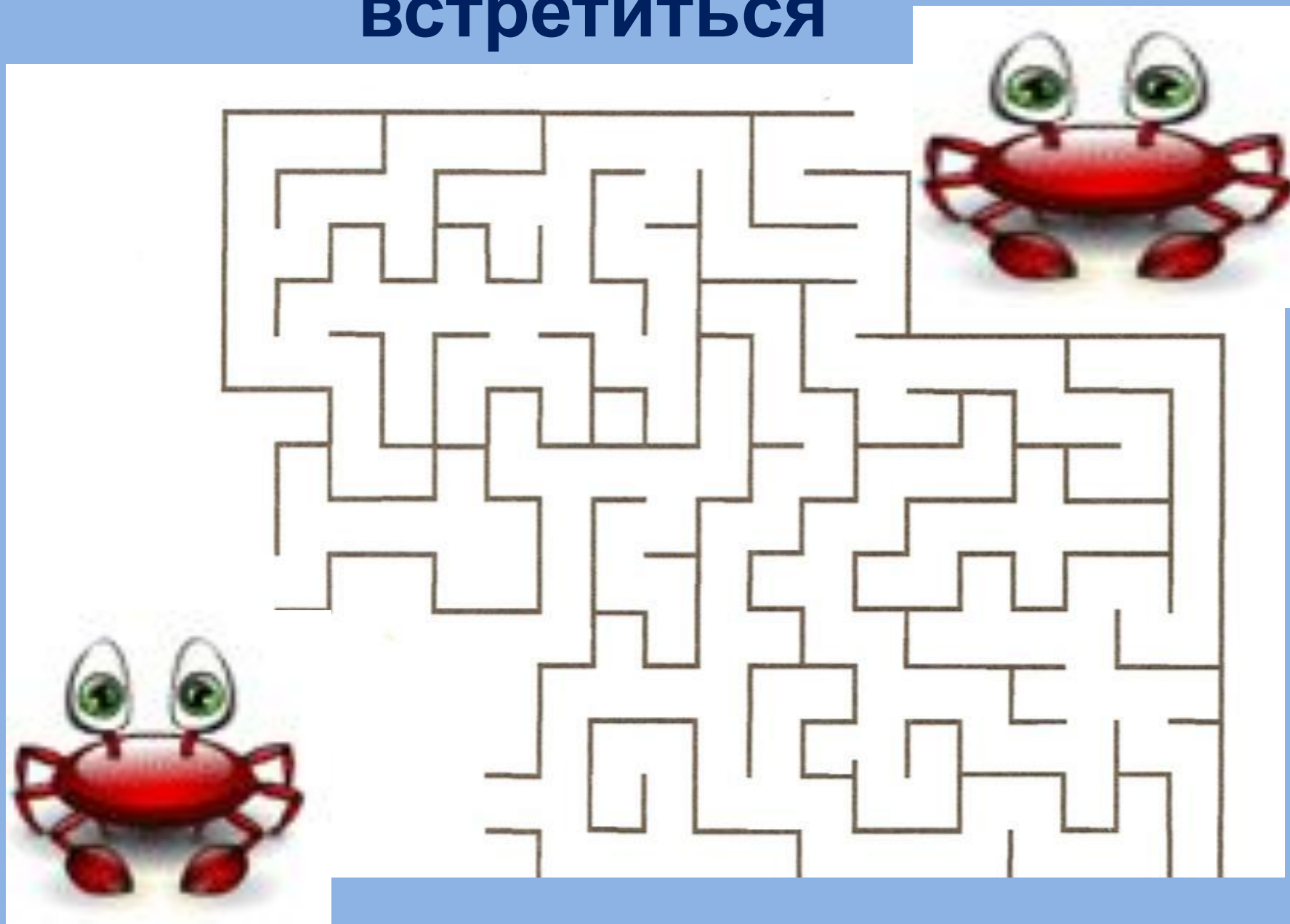

Раскрась рыбку нужным цветом, дорисуй плавники и хвост.

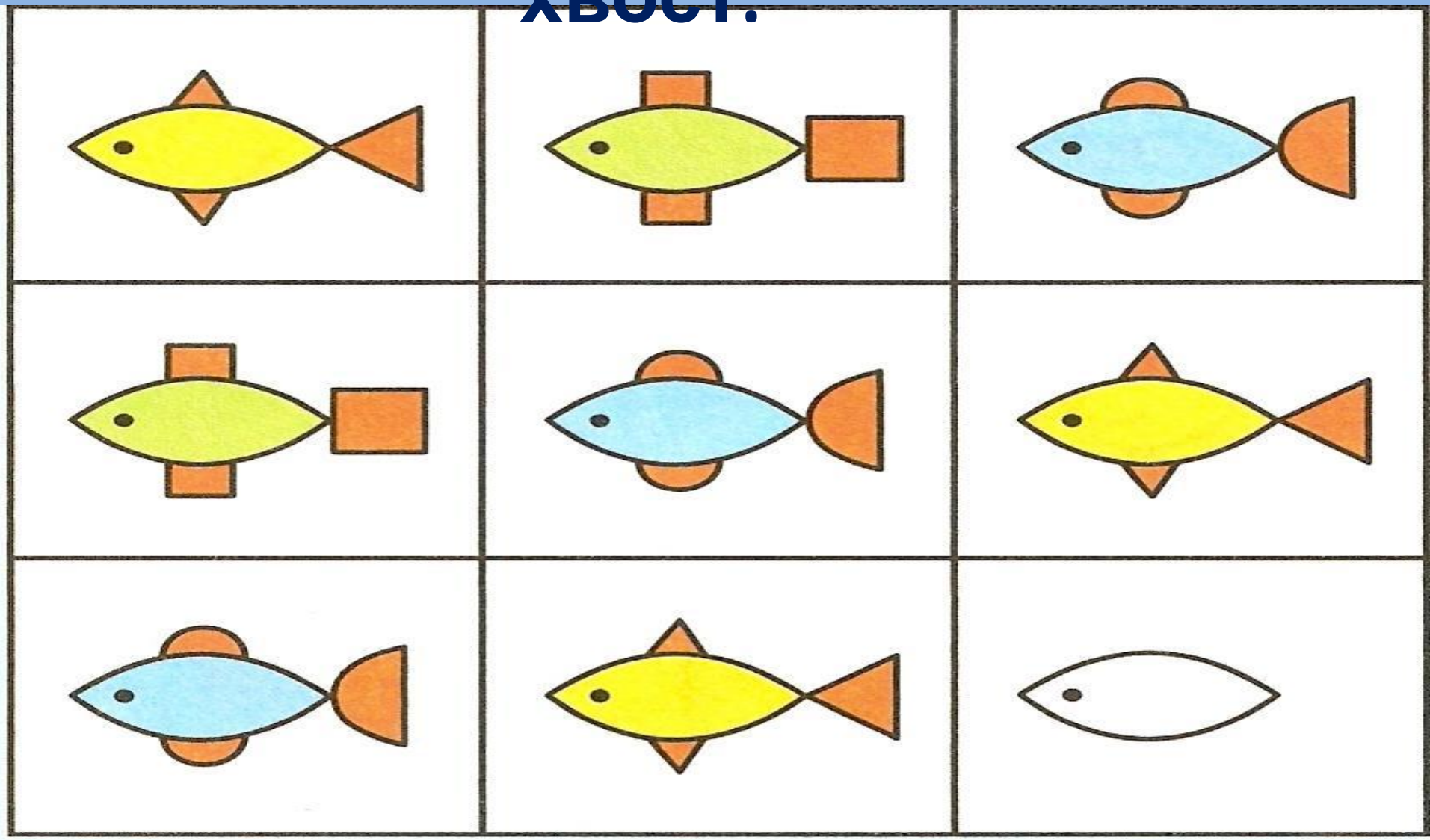

5

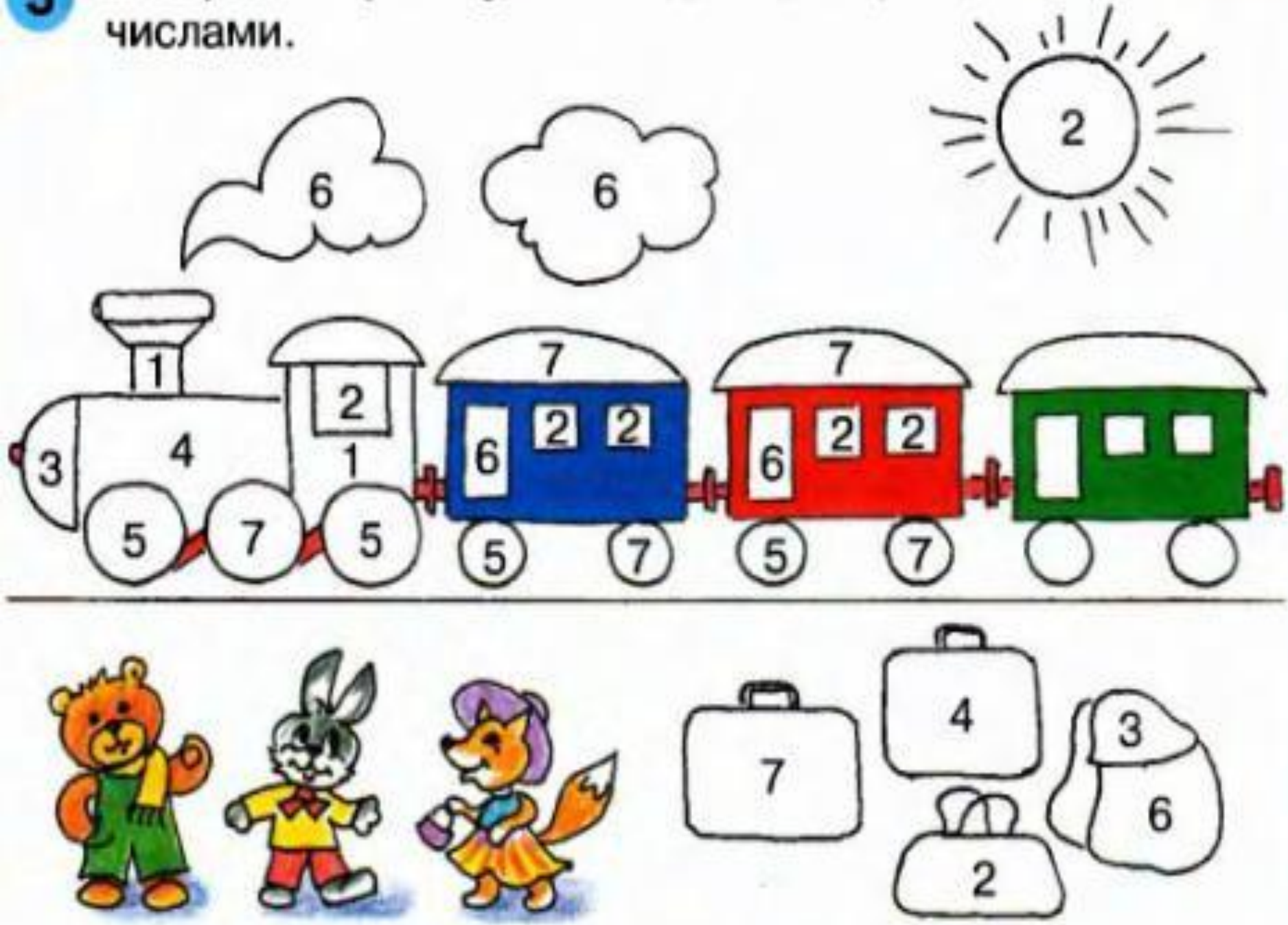

Раскрась картинку, соблюдая цвета, обозначенные числами.

Источники

- Сайт– viki.rdf.ru. (слайды с задачами).
- «Новая математика для дошкольников/О.Л. Соболева, В.В. Агафонов, О.В.Агафонова; под редакцией О.Л. Соболевой.- М.: Дрофа-Плюс, 2007.
- «Игралочка- ступенька к школе.»Практический курс математики для дошкольников.Часть 2/Л.Г. Петерсон, Е.Е. Кочемасова. – М.:Издательство «Ювента», 2011.
- Анимационные картинки взяты из интернета.