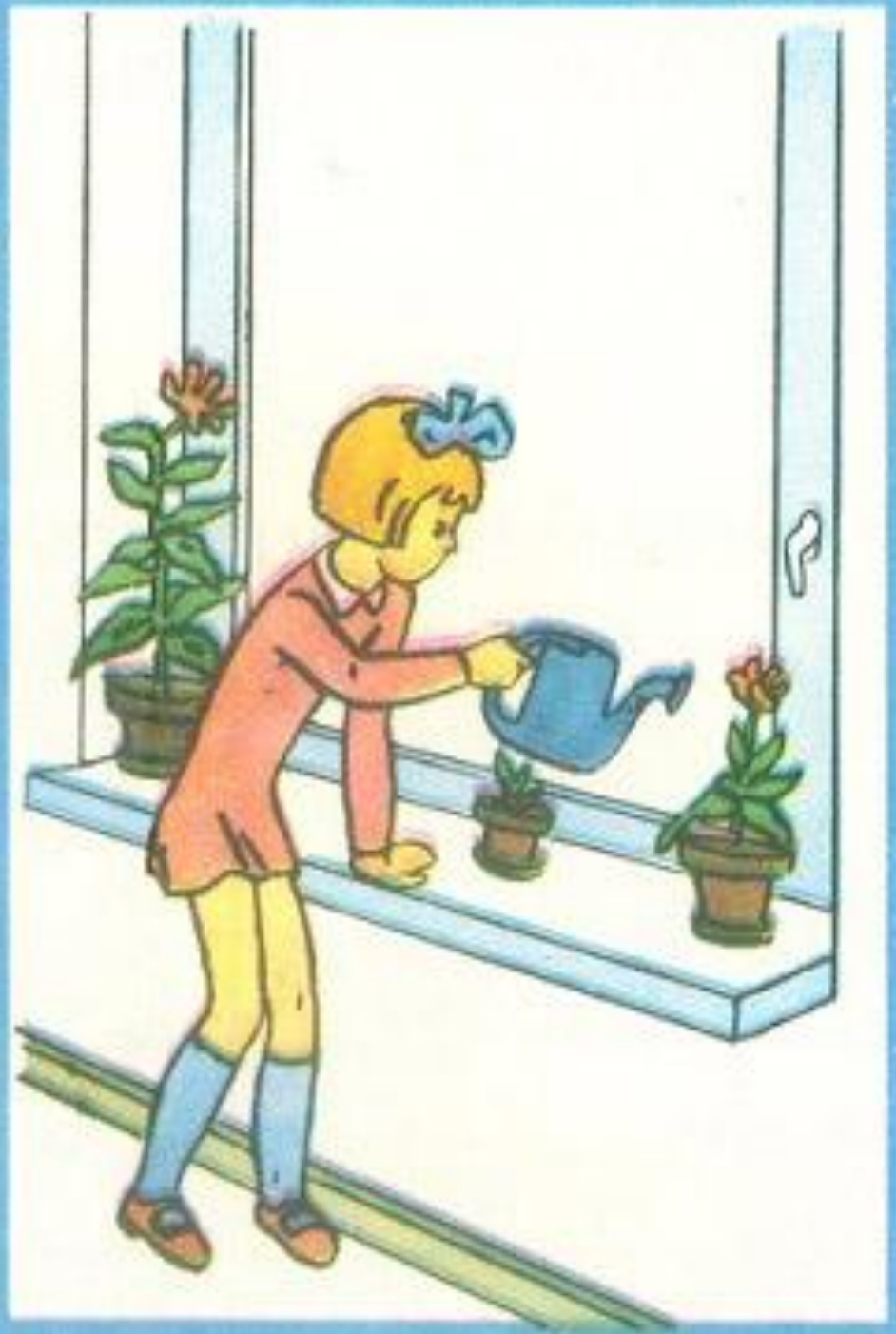

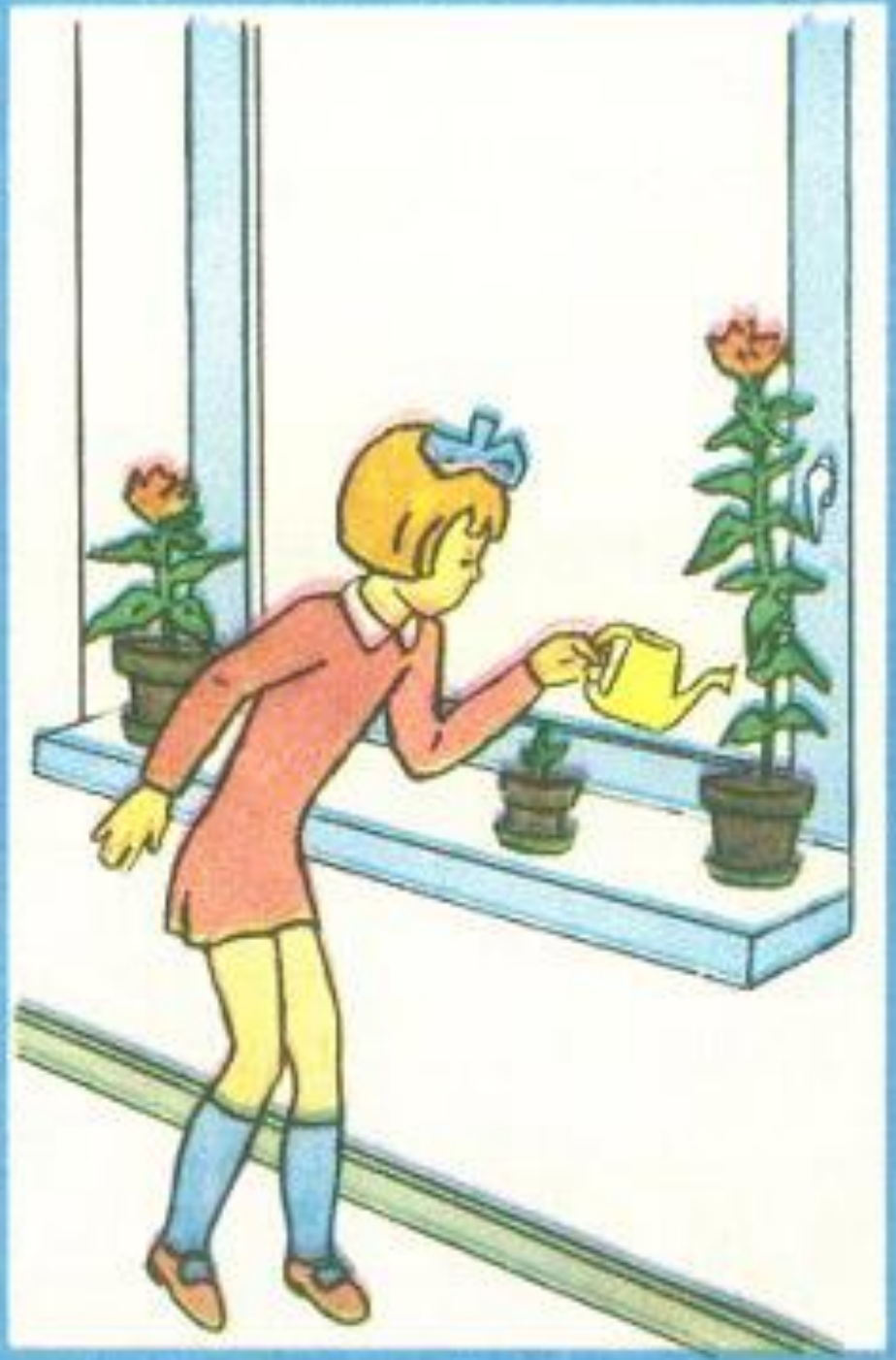

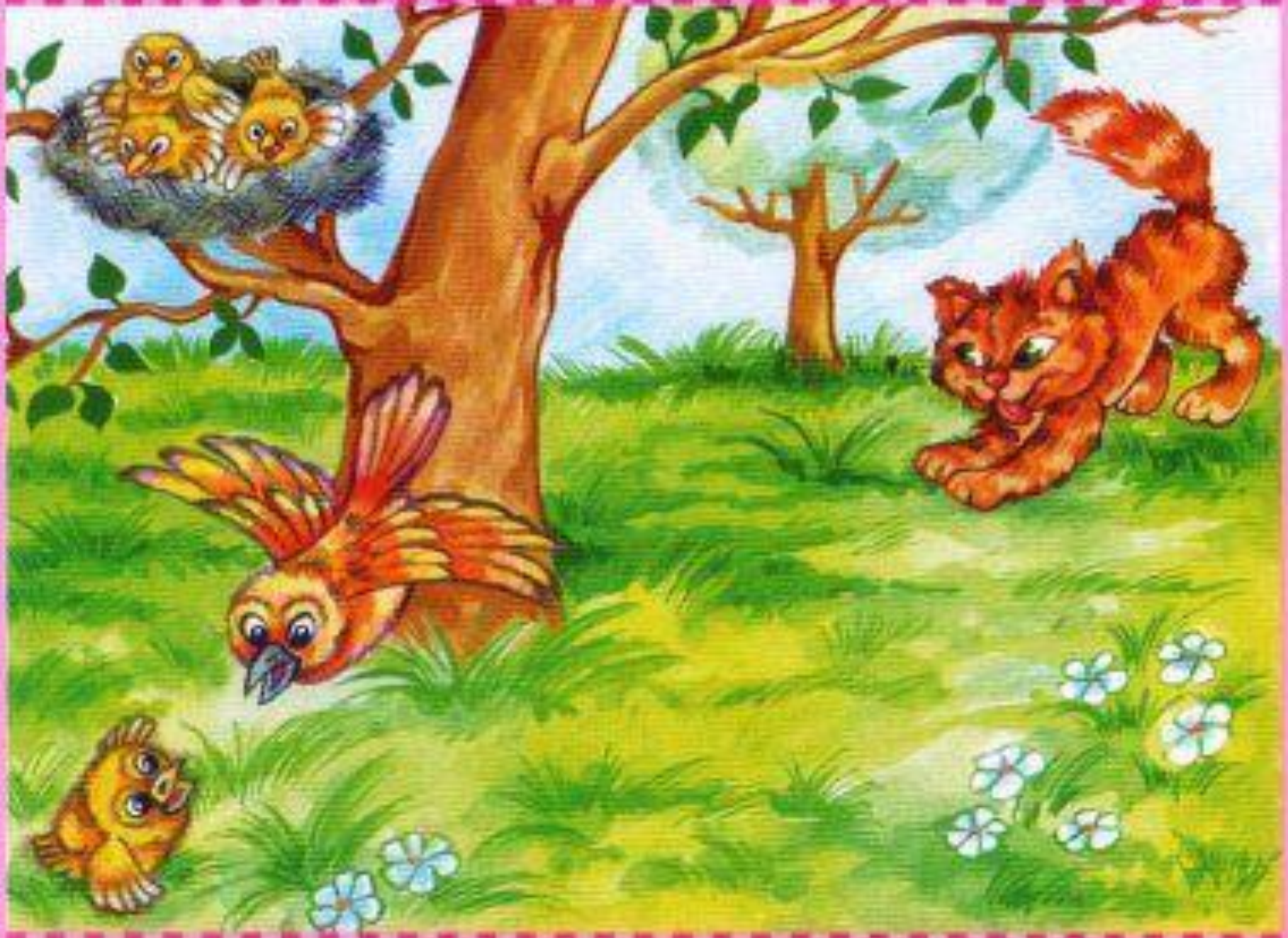

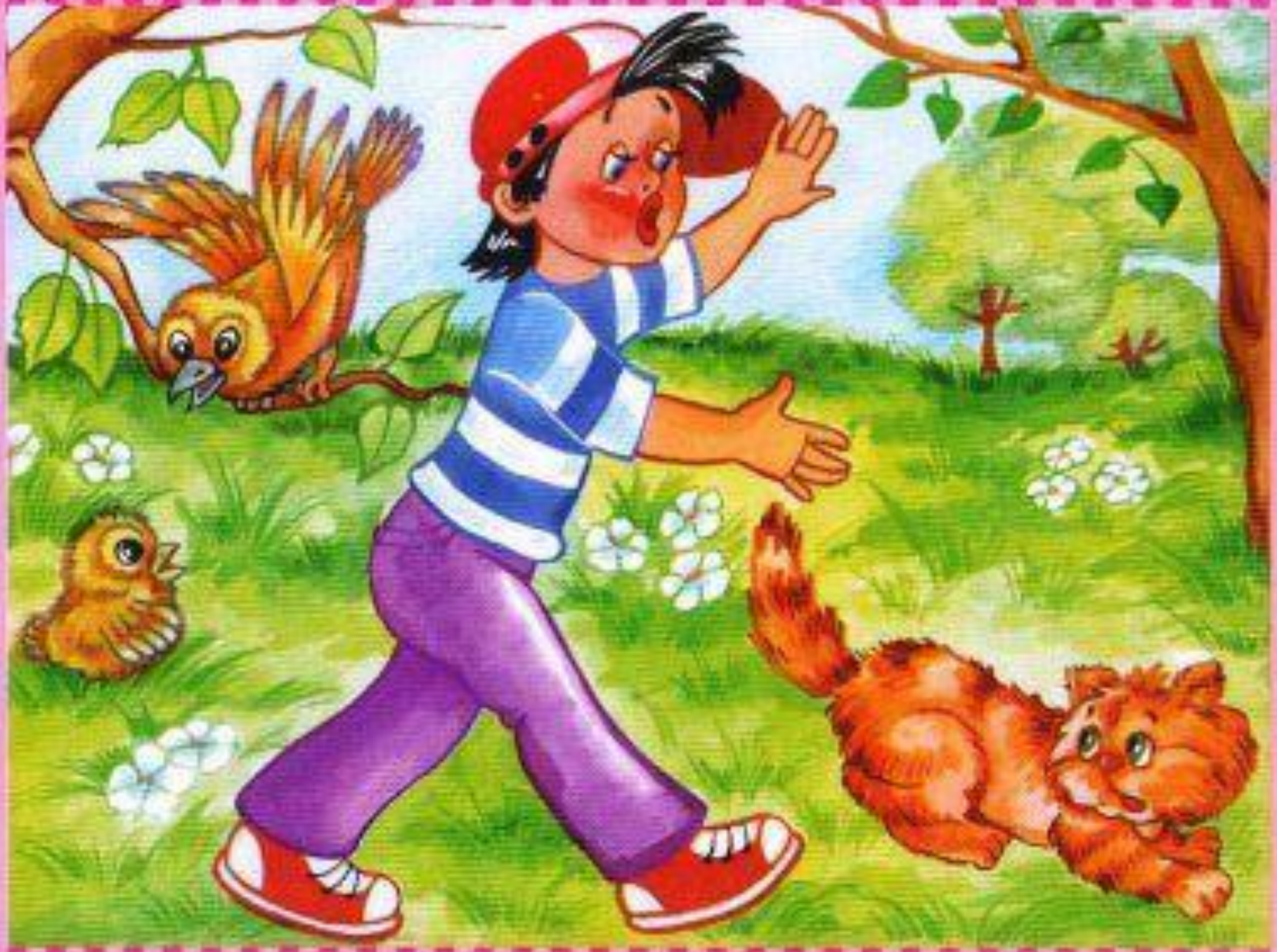

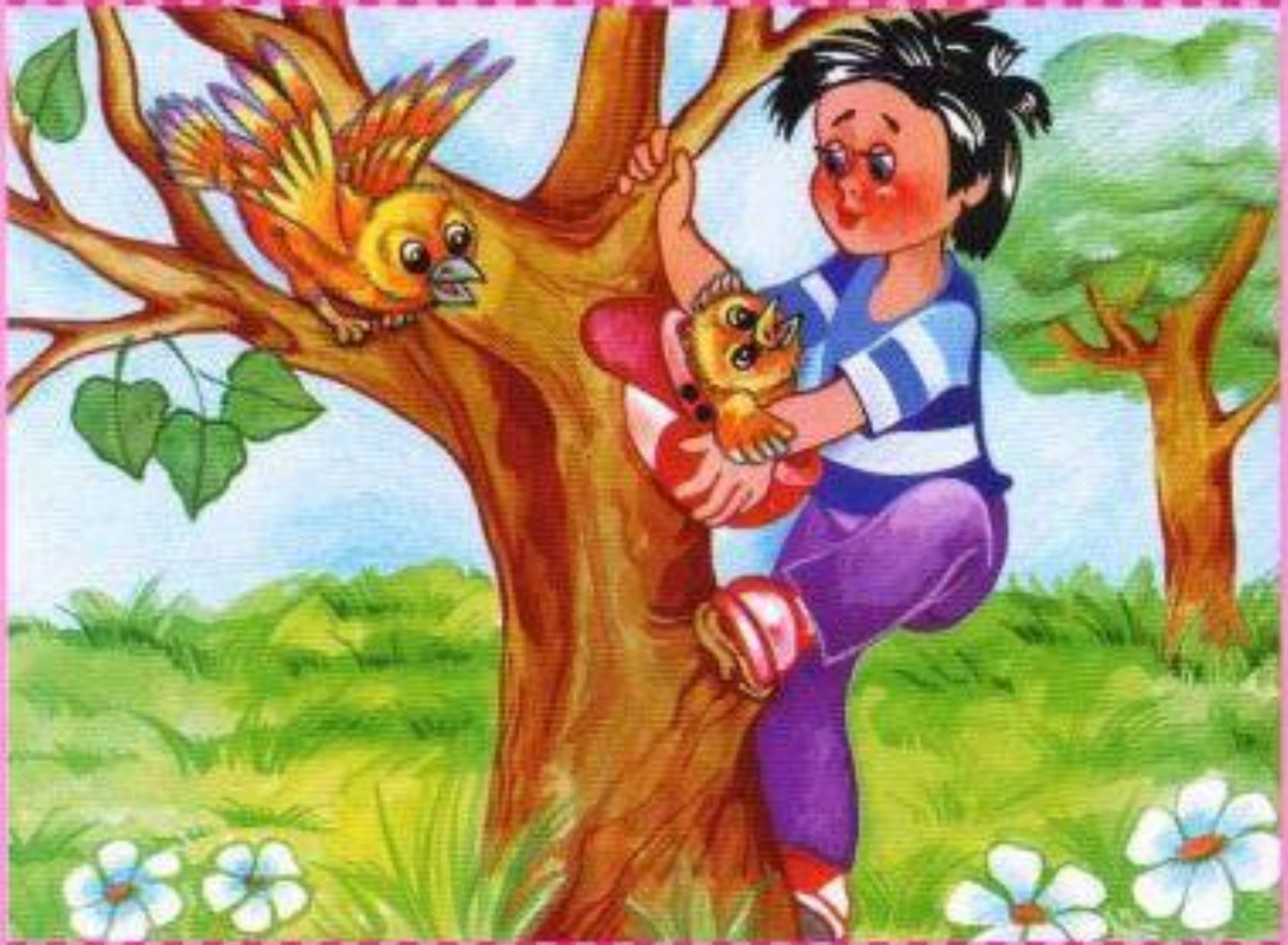

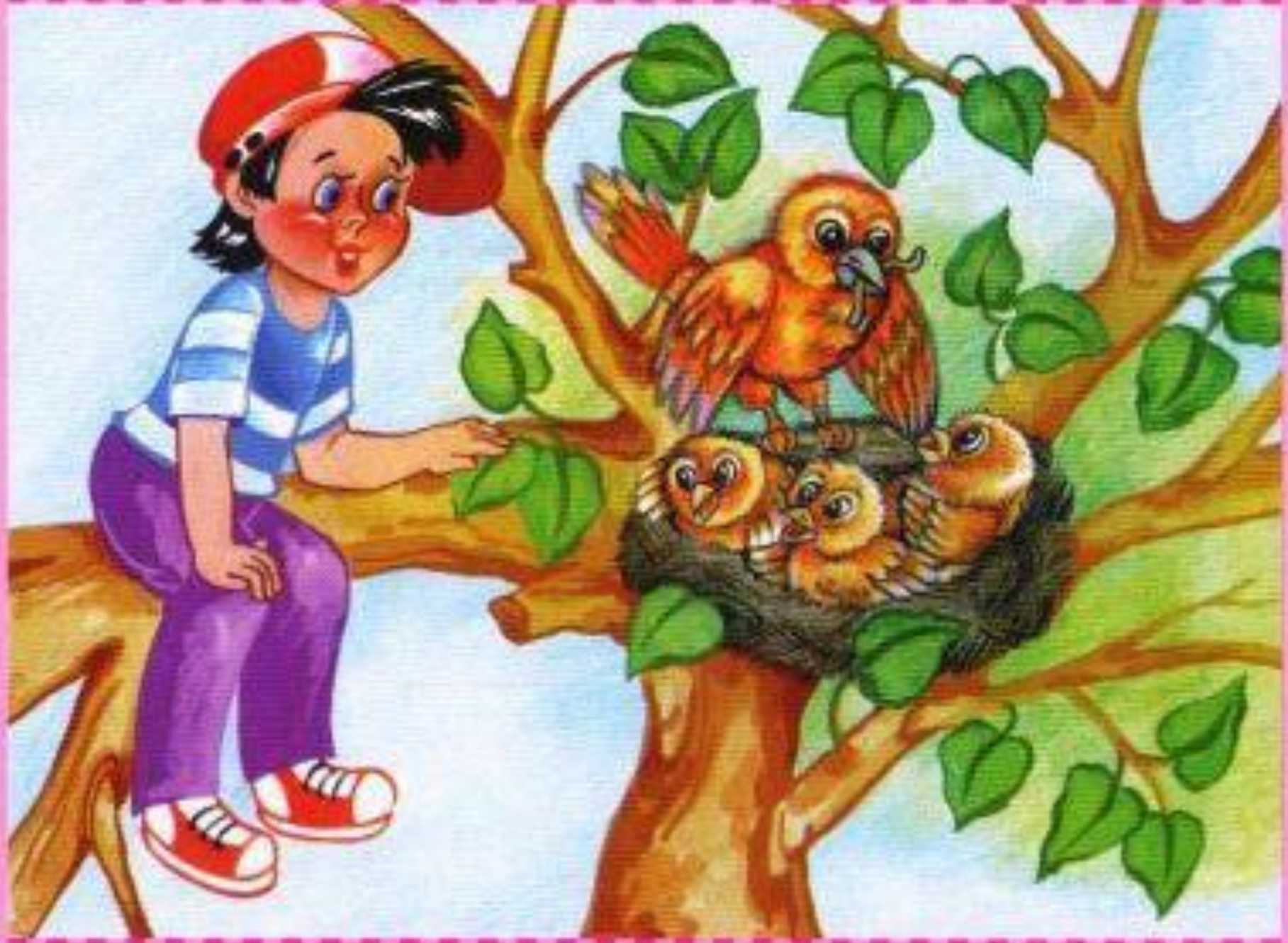

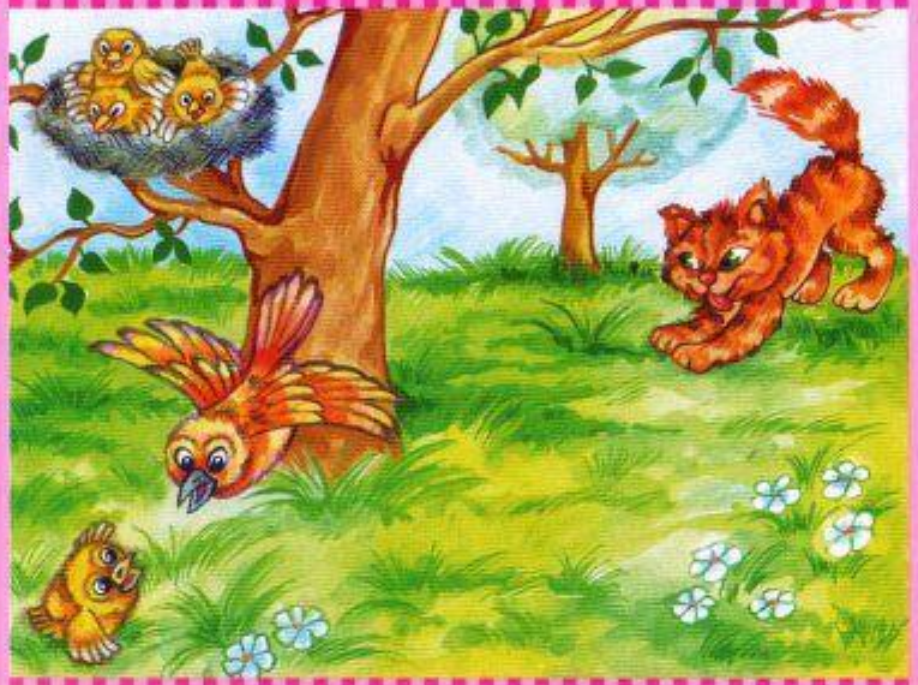

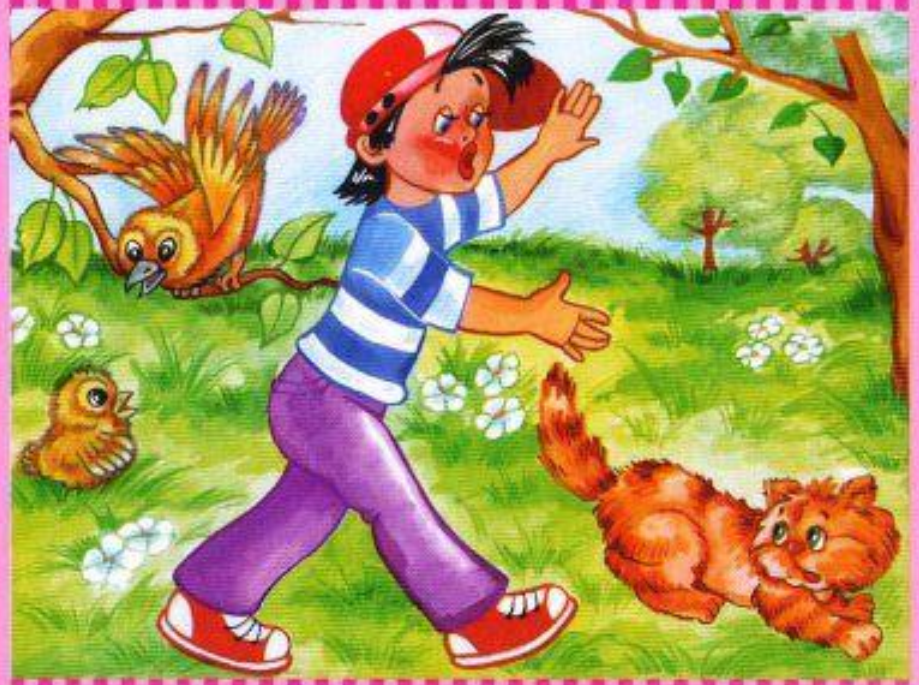

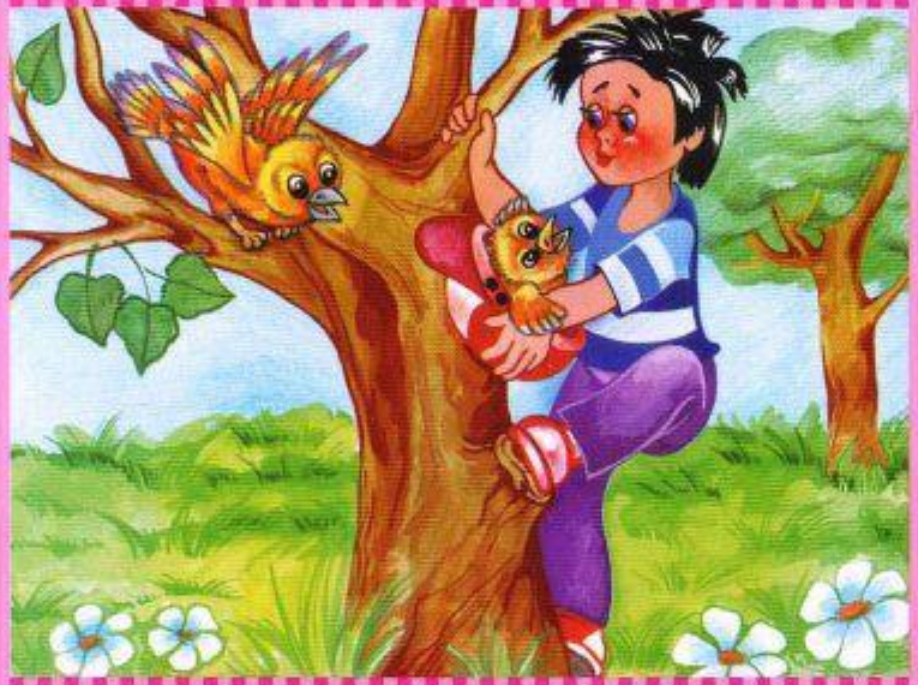

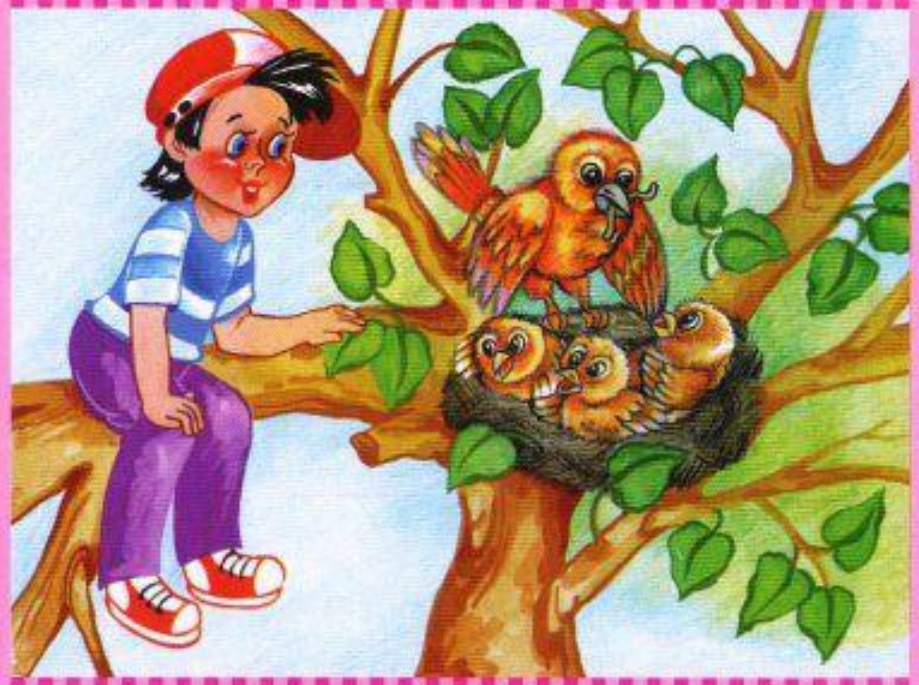

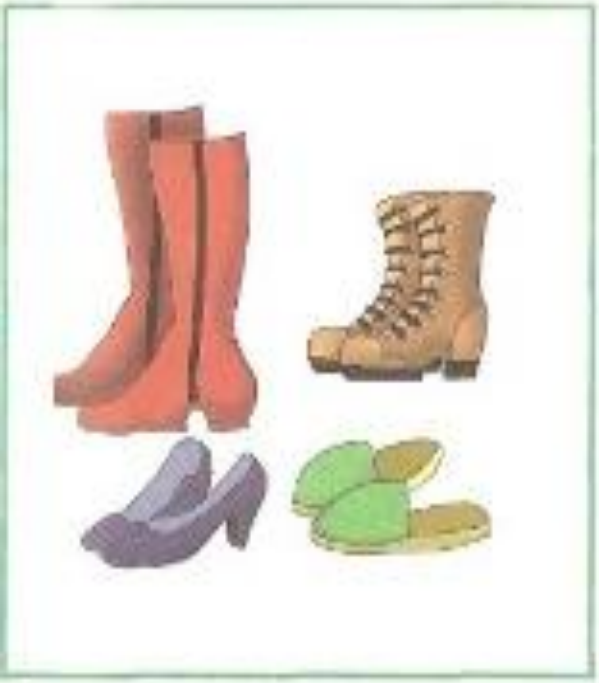

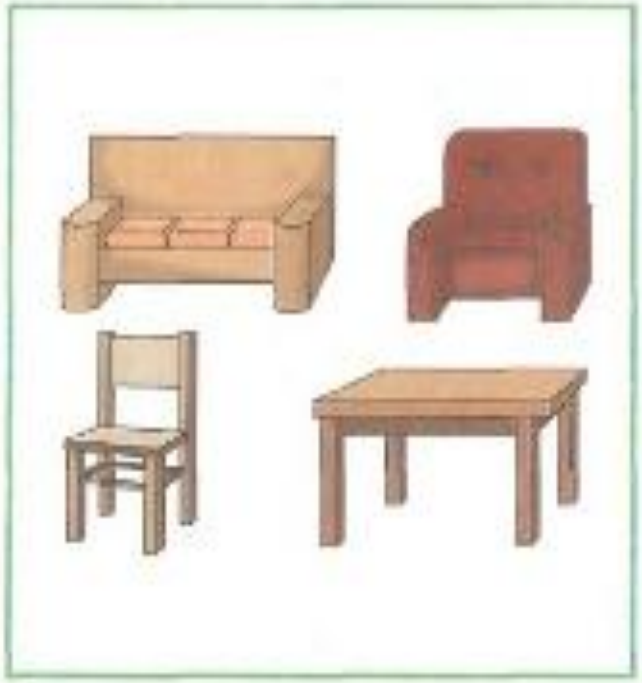

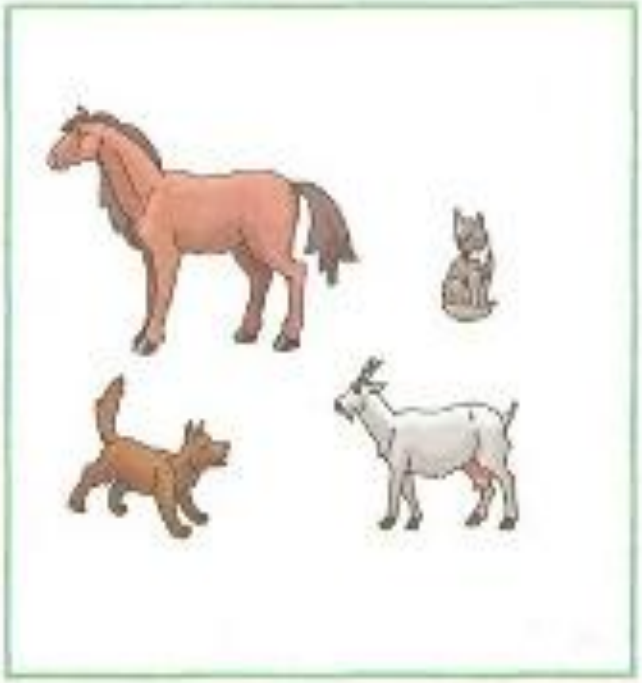

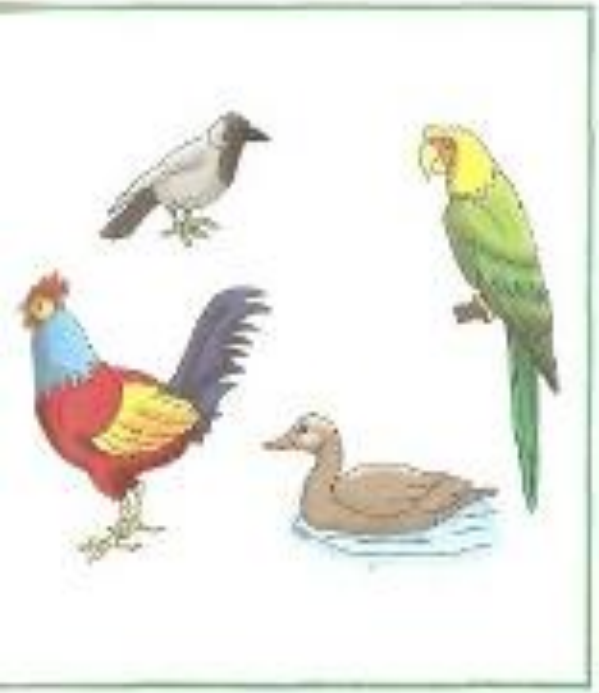

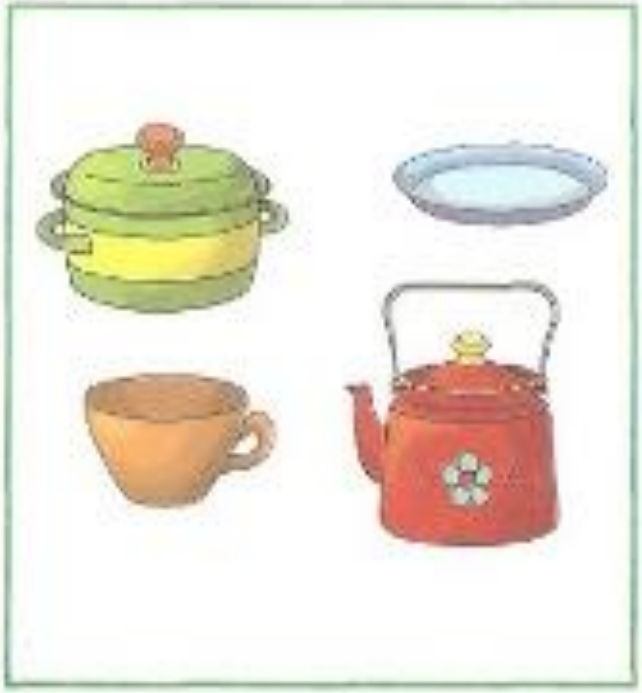

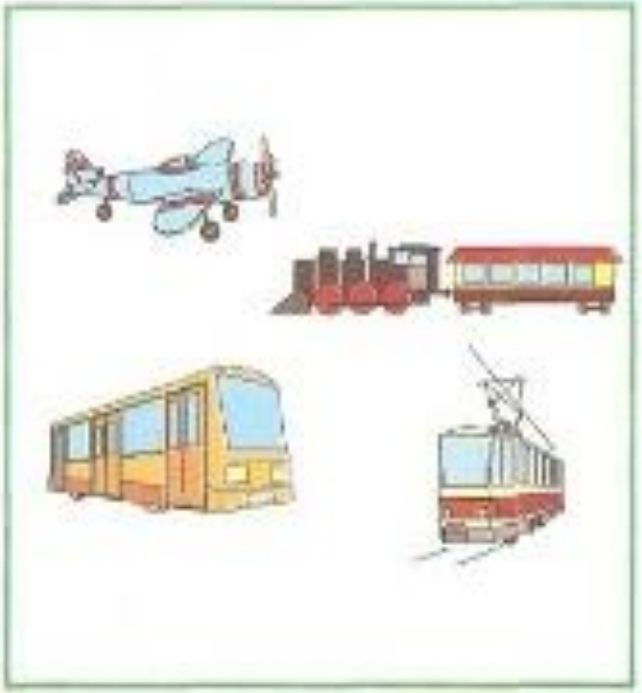

Как ты думаешь, какой признак объединяет предметы в каждой группе?

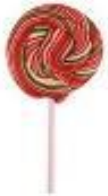

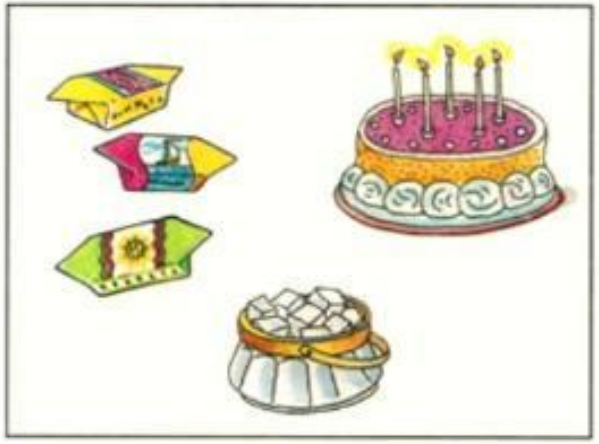

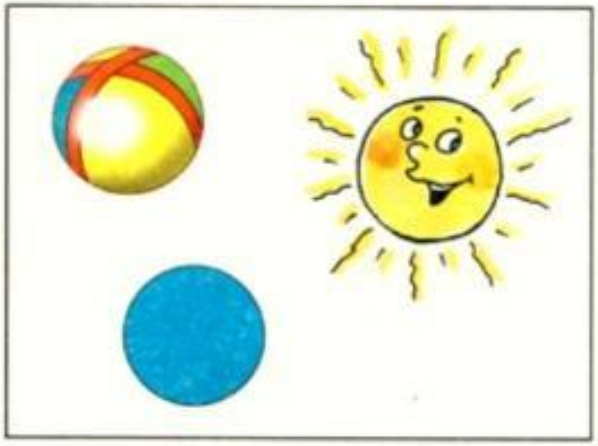

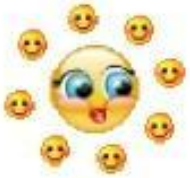

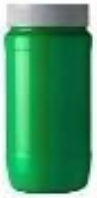

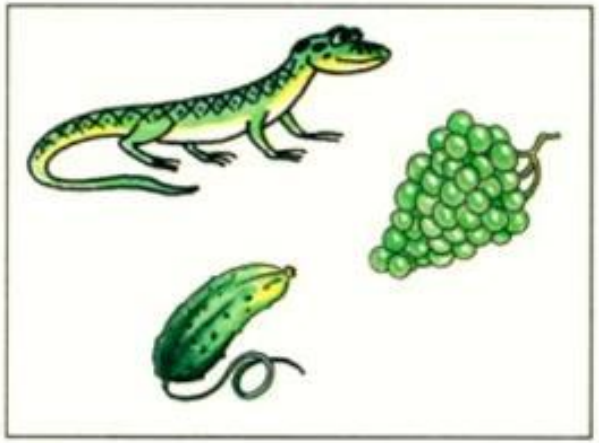

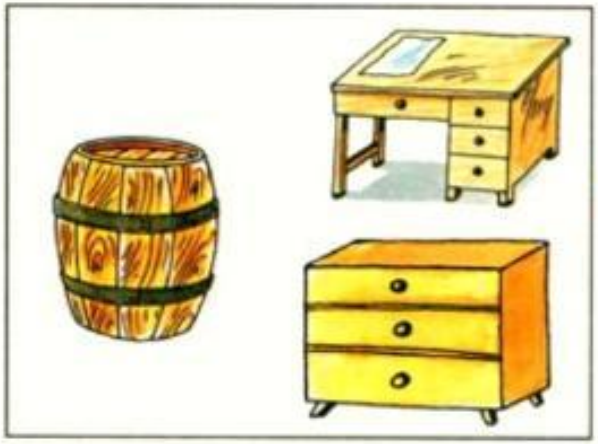

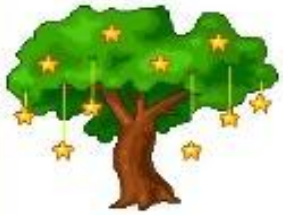

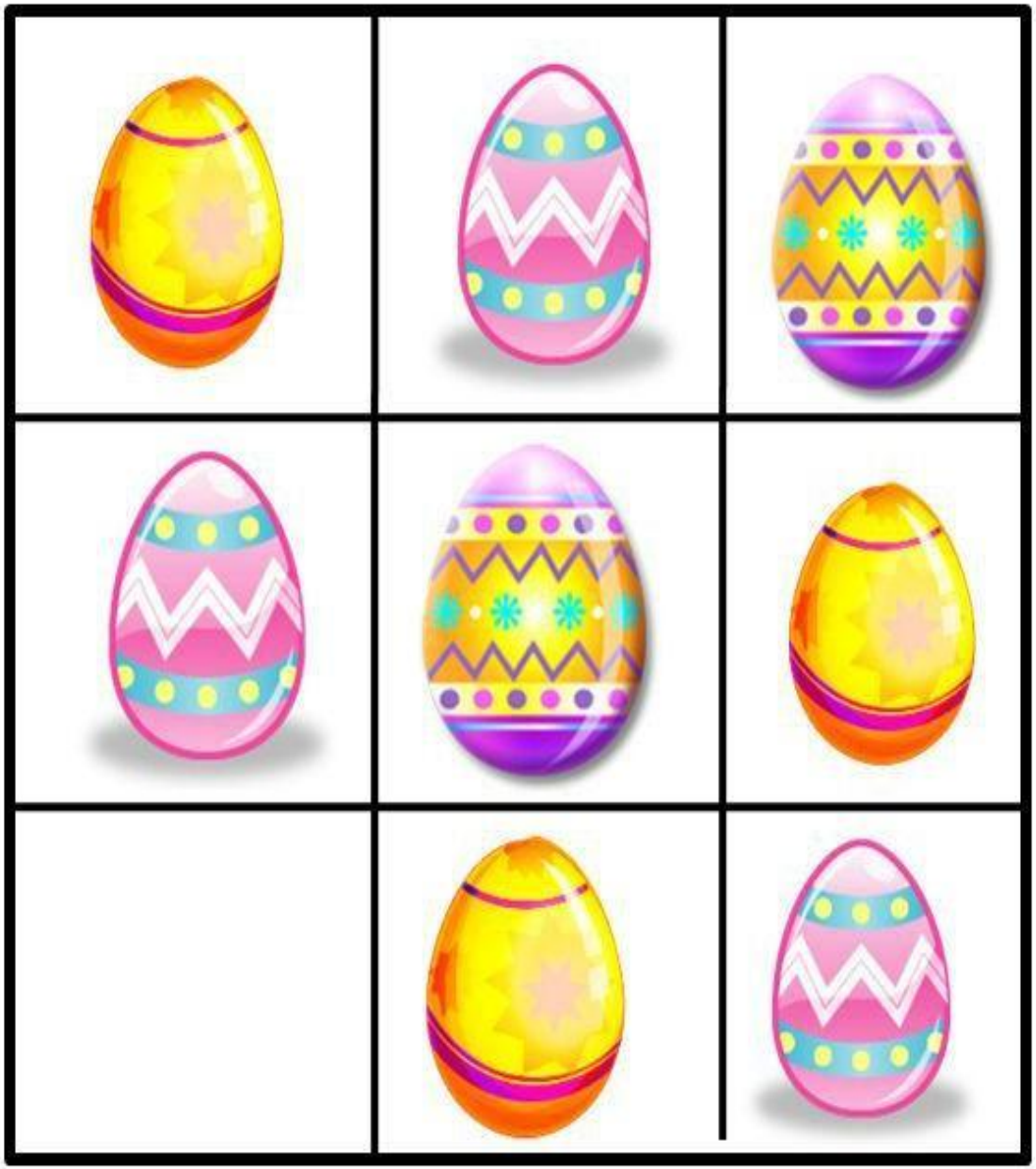

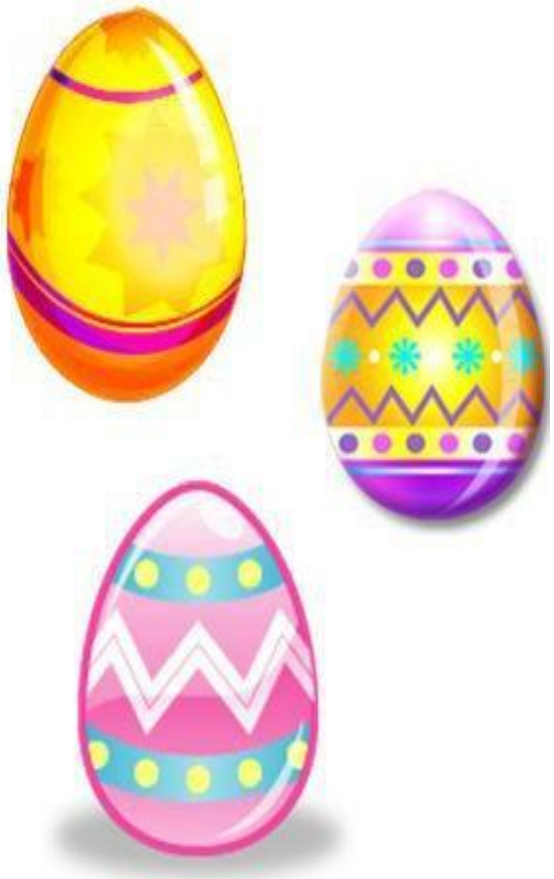

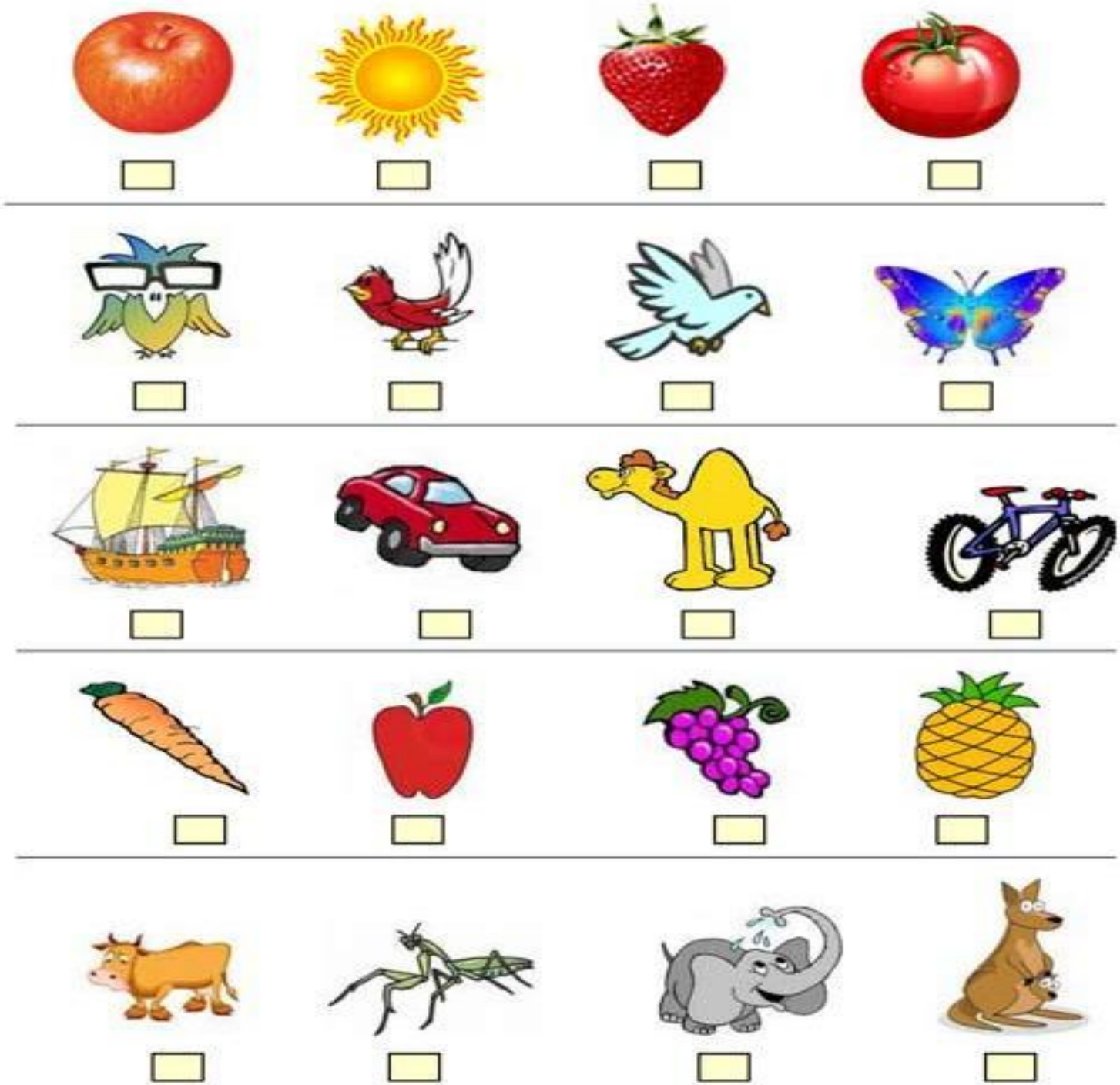

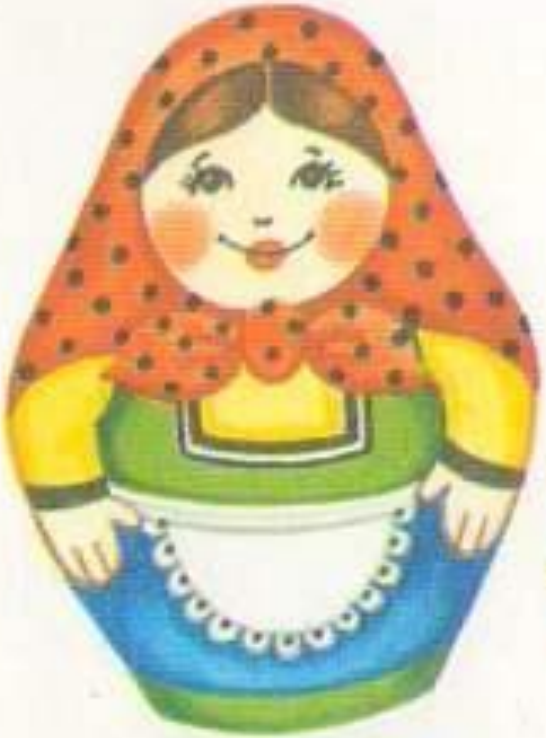

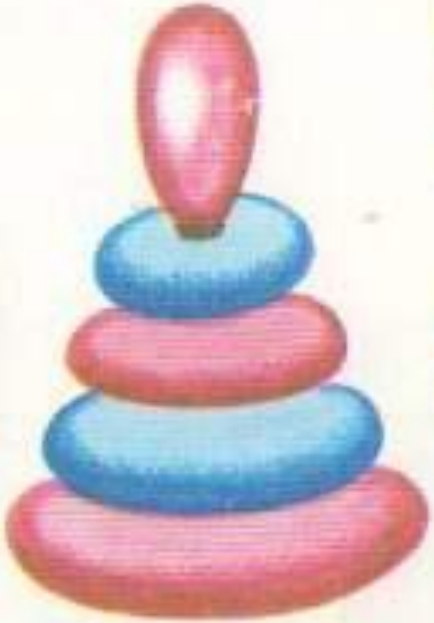

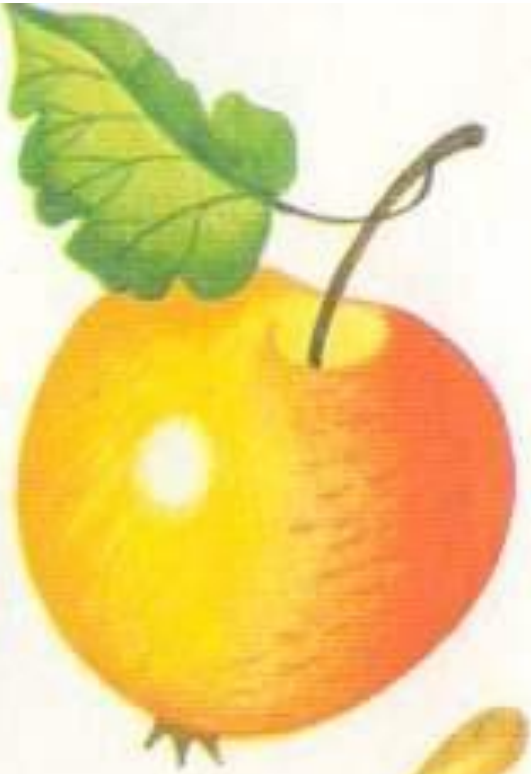

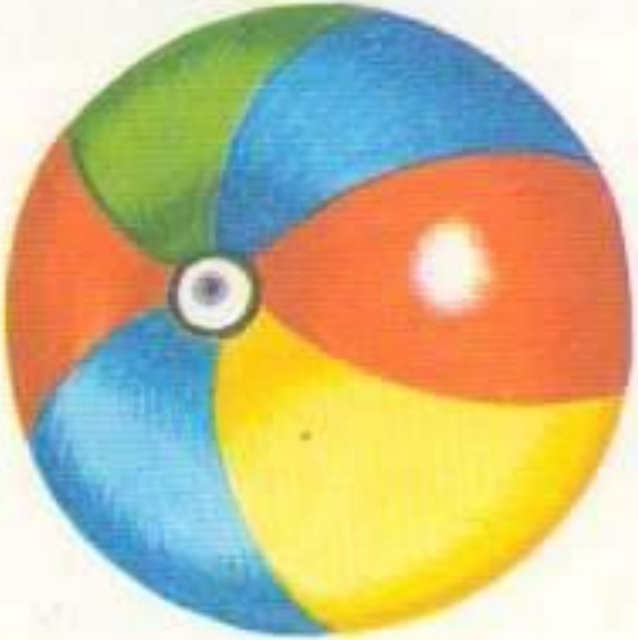

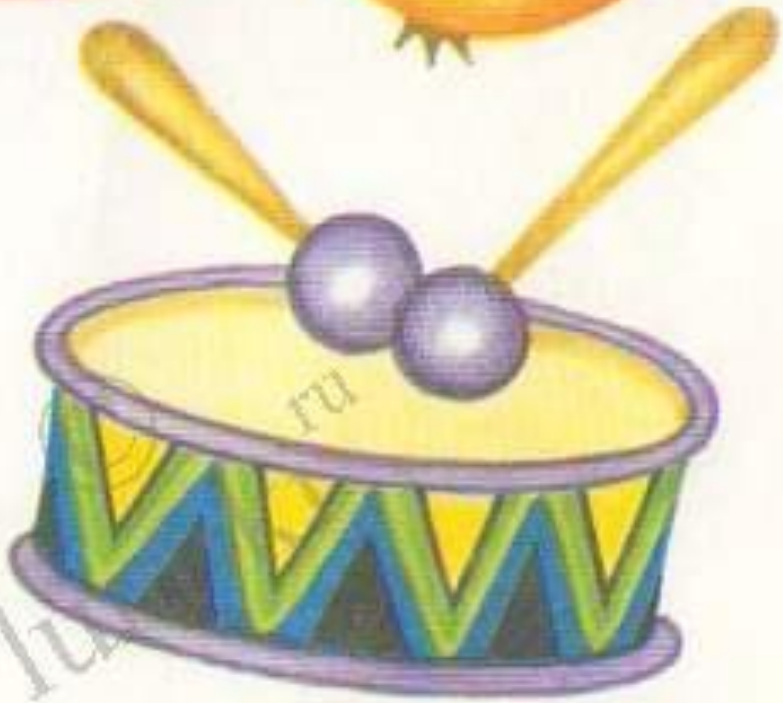

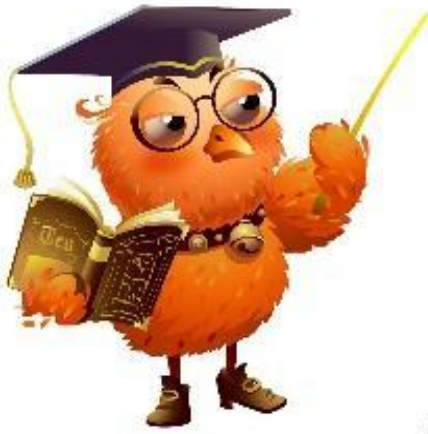

1 3 6 7 8 5 9 2 10 4

Посчитайте в порядке их увеличения, уменьшения чисел. Как можно назвать все фигуры?

Найди ошибки

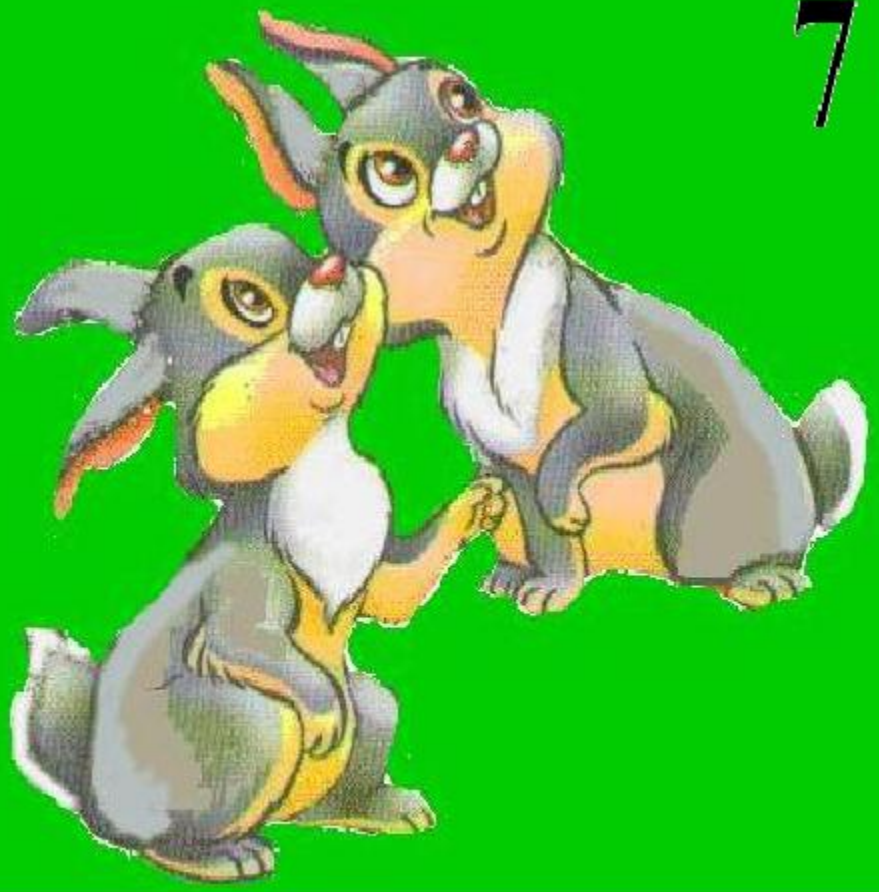

$5 + 2 = 7$

$7 - 1 = 6$

$9 - 1 = 8$

$3 + 2 = 5$

$2 + 2 = 4$