# СЧИТАЕМ УСТНО!

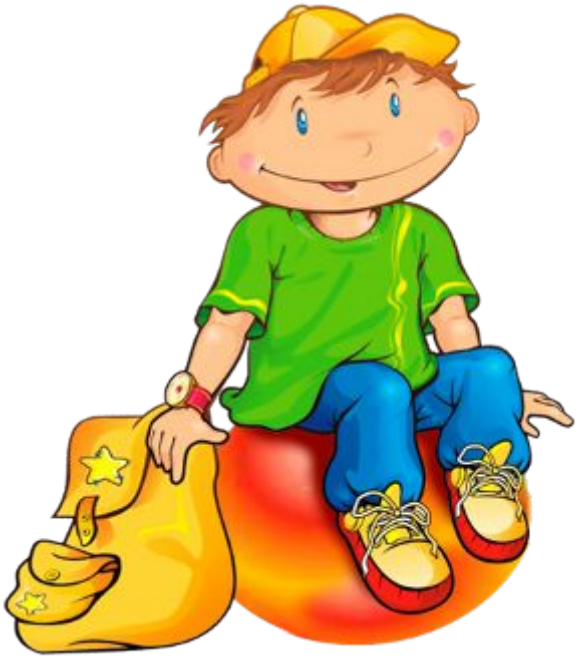

Лазарева Лидия Андреевна, учитель начальных классов, Рижская основная школа «ПАРДАУГАВА», Рига, Латвия

# НАЙДИ ЗАКОНОМЕРНОСТЬ, НАЗОВИ СЛЕДУЮЩЕЕ ЧИСЛО.

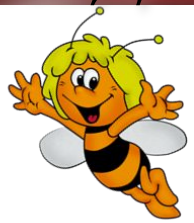

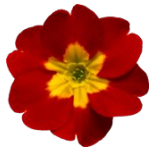

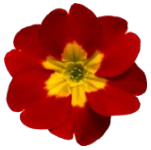

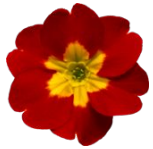

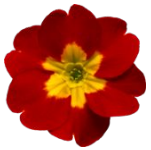

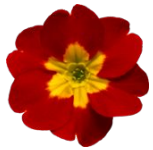

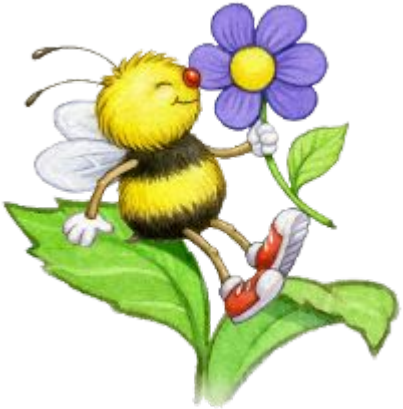

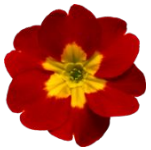

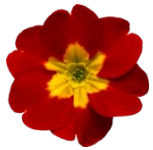

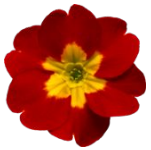

Лазарева Лидия Андреевна, учитель начальных классов, Рижская основная школа «ПАРДАУГАВА», Рига, Латвия

# НАЙДИ ЗАКОНОМЕРНОСТЬ, НАЗОВИ ПРЕДШЕСТВУЮЩЕЕ ЧИСЛО.

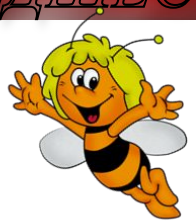

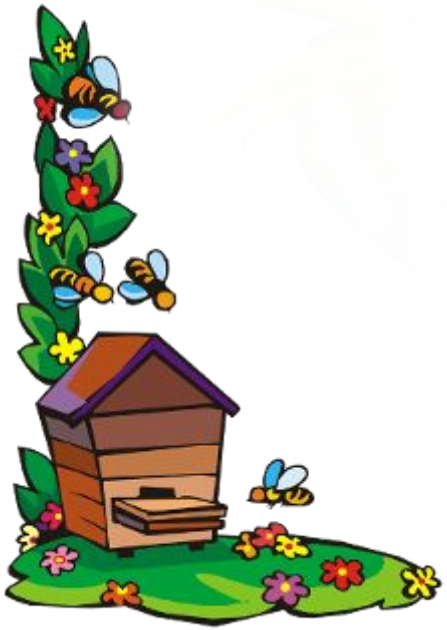

Лазарева Лидия Андреевна, учитель начальных классов, Рижская основная школа «ПАРДАУГАВА», Рига, Латвия

# РЕШИ ПРИМЕРЫ!

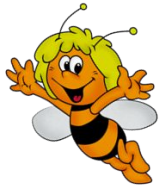

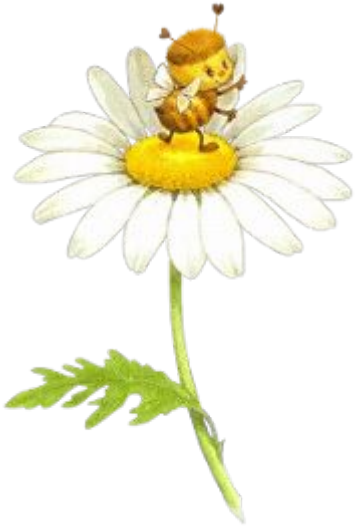

46+23=

29+17=

41-16=

25+35=

90-47=

36-18=

47-28=

63-19=

Лазарева Лидия Андреевна, учитель начальных классов, Рижская основная школа «ПАРДАУГАВА», Рига, Латвия

# Впиши нужный знак >, < или =.

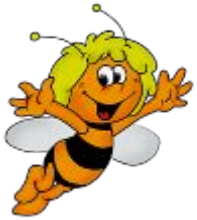

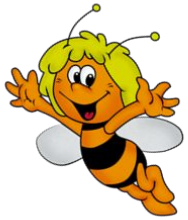

| | |
|---|---|
| 40 < 46 | 49 = 60 - 11 |
| 60 > 25 | 0 = 19 - 19 |
| 28 < 82 | 68 + 1 > 68 |
| 96 > 69 | 8 + 6 < 15 |
| 40 - 1 > 36 | 50 > 100 - 80 |
| 69 +1 < 84 | 49 > 49 - 49 |

Лазарева Лидия Андреевна, учитель начальных классов, Рижская основная школа «ПАРДАУГАВА», Рига, Латвия

# Помоги пчёлке!

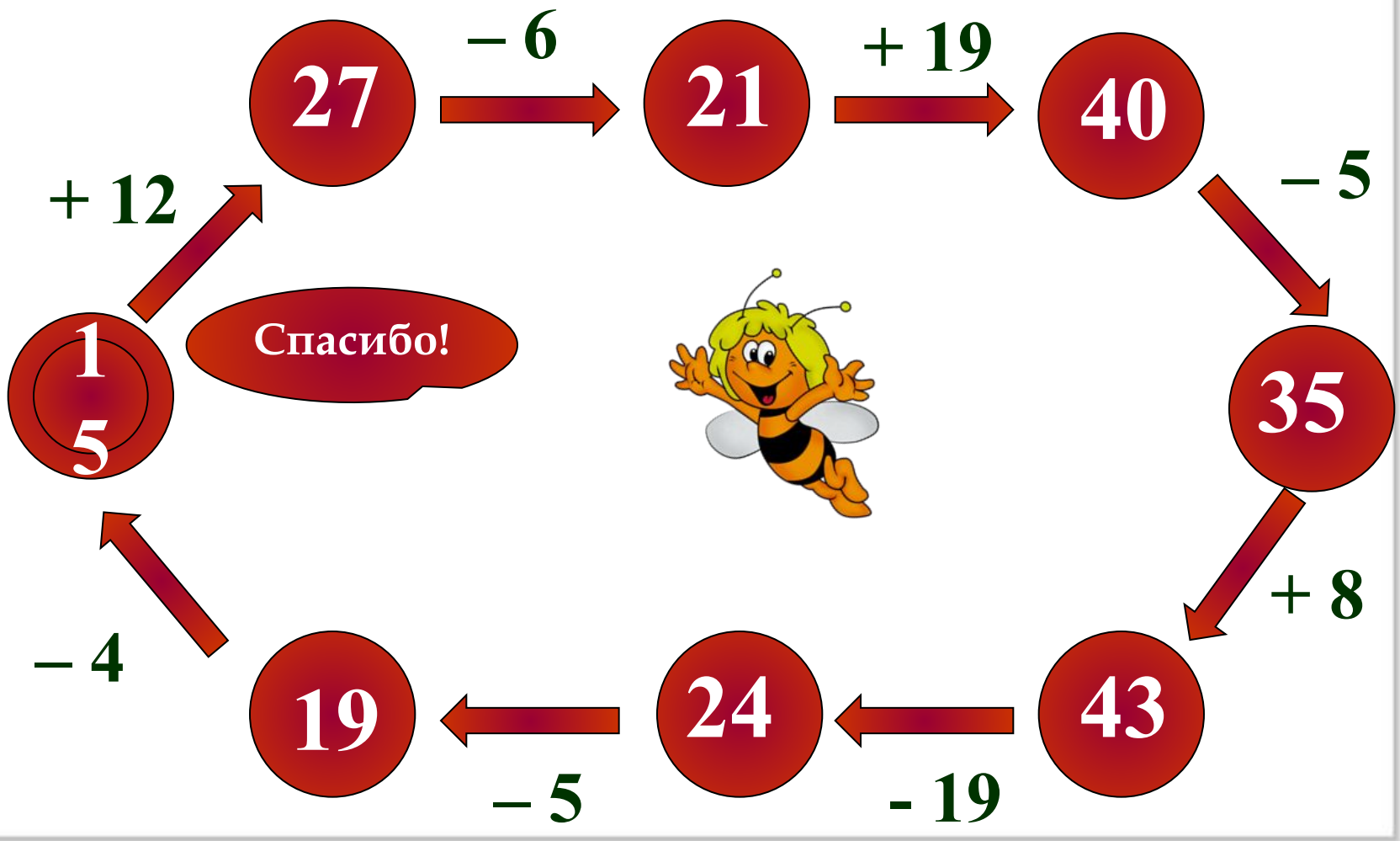


Лазарева Лидия Андреевна, учитель начальных классов, Рижская основная школа «ПАРДАУГАВА», Рига, Латвия

# Закрась одним цветом те числа, разность которых равна 6.

| | | | |
|---|---|---|---|
| 54 | 79 | 44 | 38 |
| 100 | 45 | 51 | 73 |
| 94 | 60 | 83 | 89 |

Лазарева Лидия Андреевна, учитель начальных классов, Рижская основная школа «ПАРДАУГАВА», Рига, Латвия

# Составь и реши задачу.

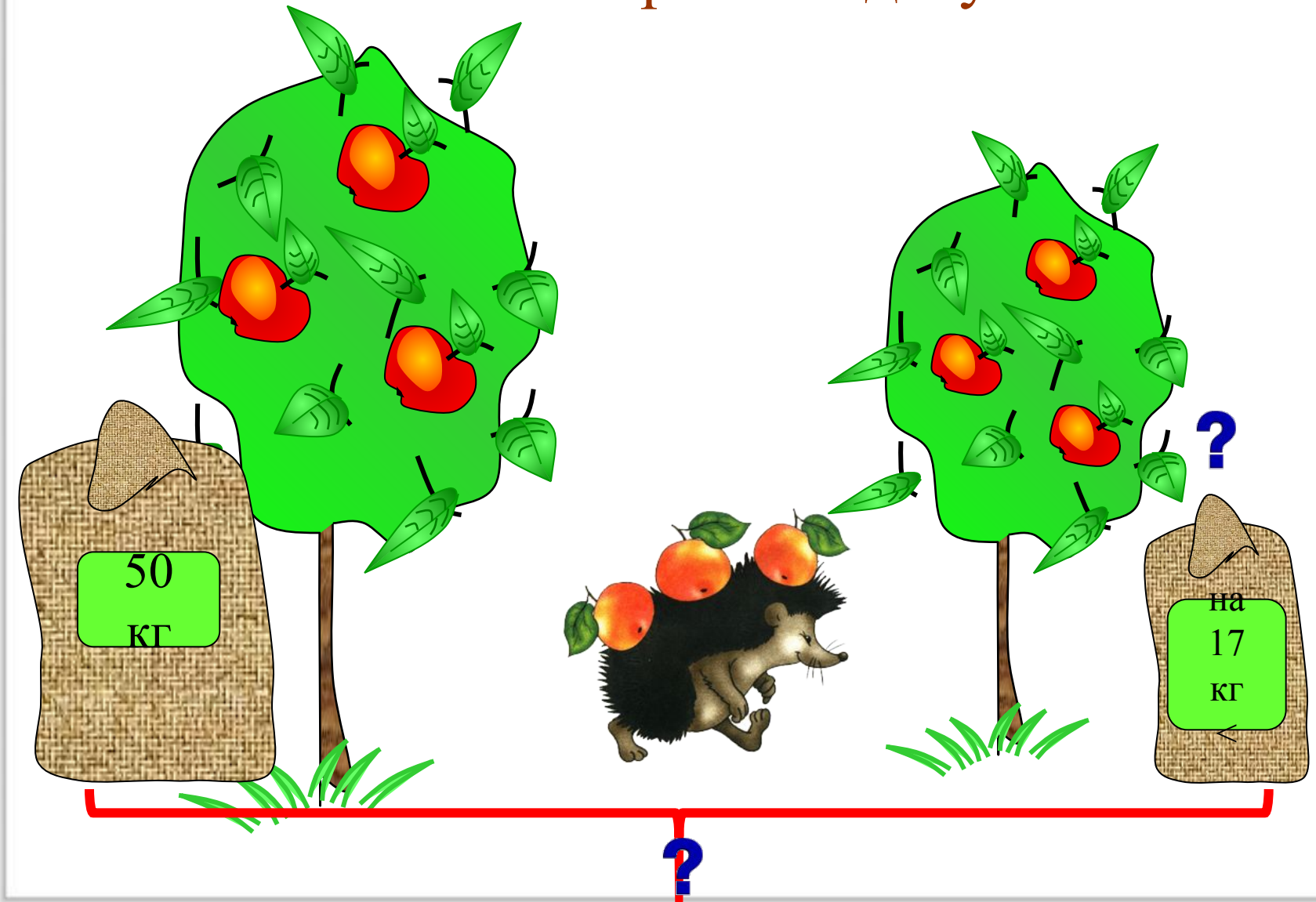

# Составь и реши задачу.

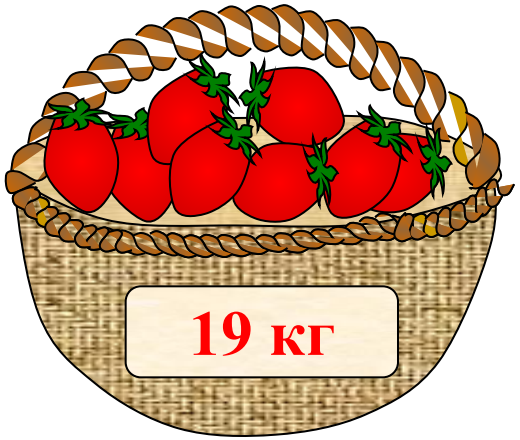


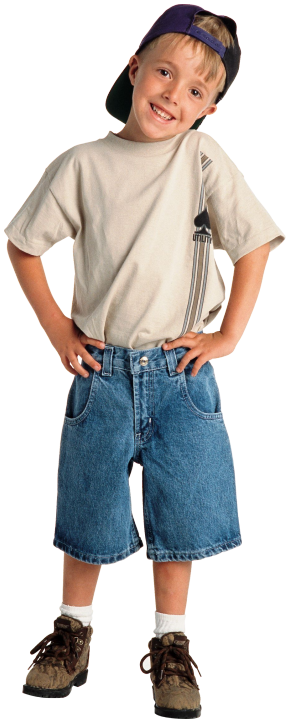

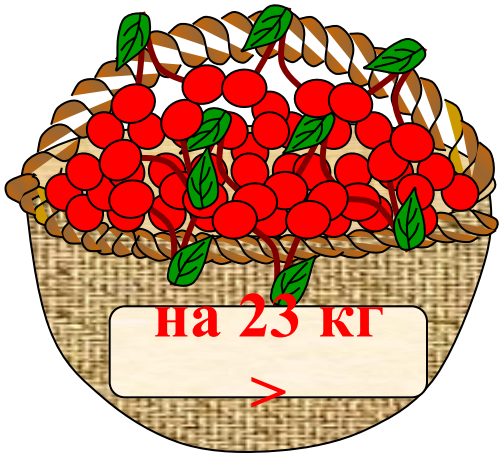

?

Лазарева Лидия Андреевна, учитель начальных классов, Рижская основная школа «ПАРДАУГАВА», Рига, Латвия

# Составь и реши задачу.

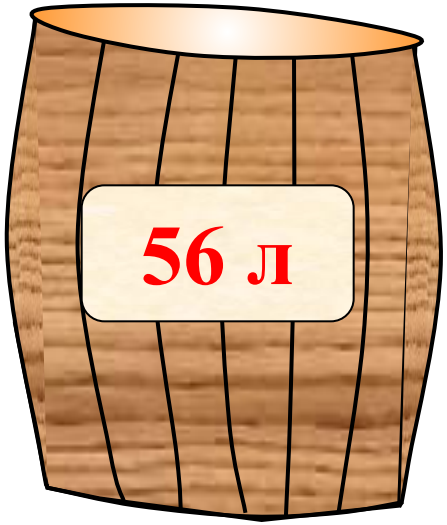


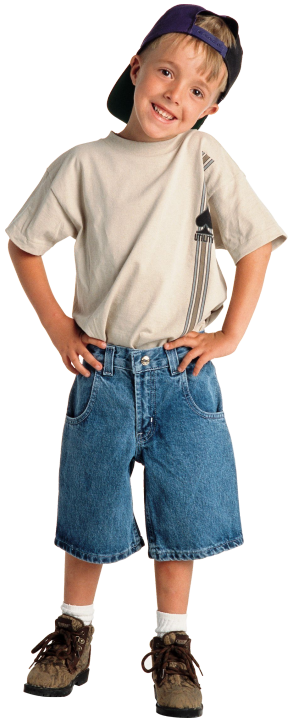

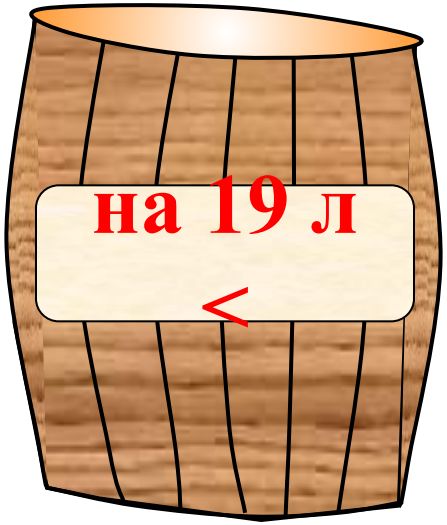

?

?

# Составь и реши задачу.

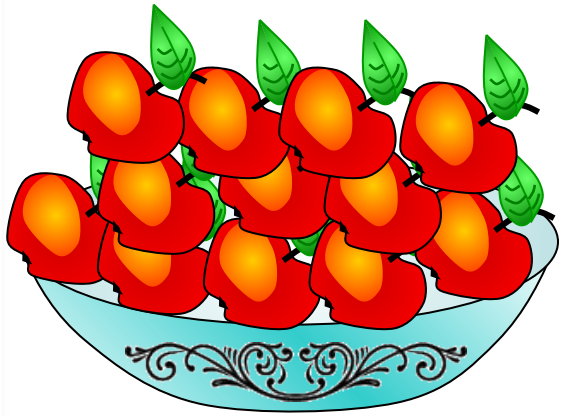

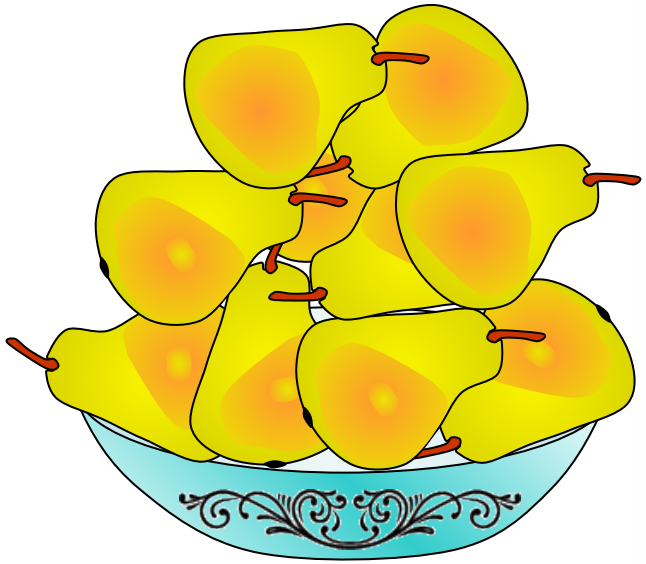

?

# Который час?

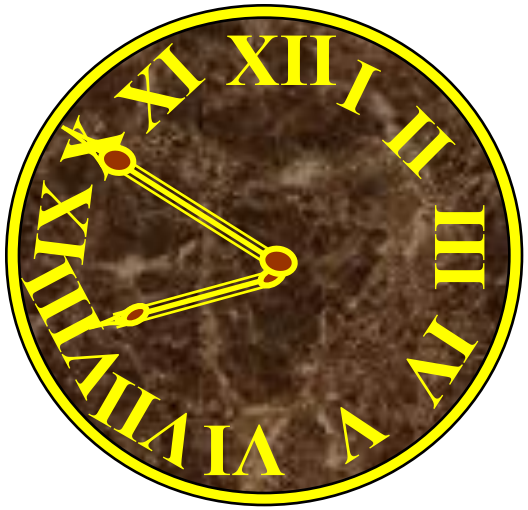

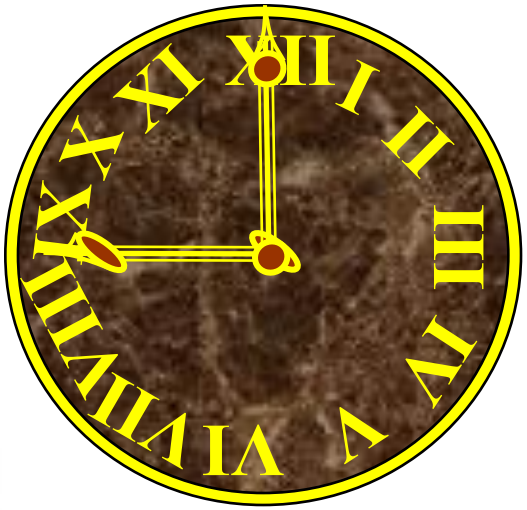

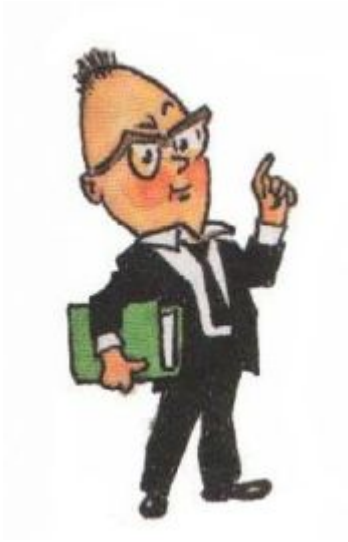

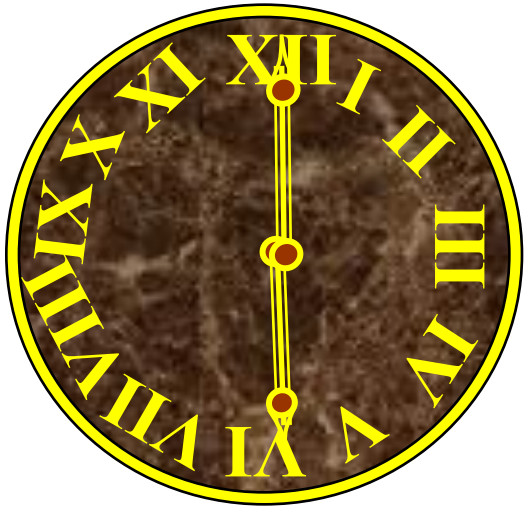

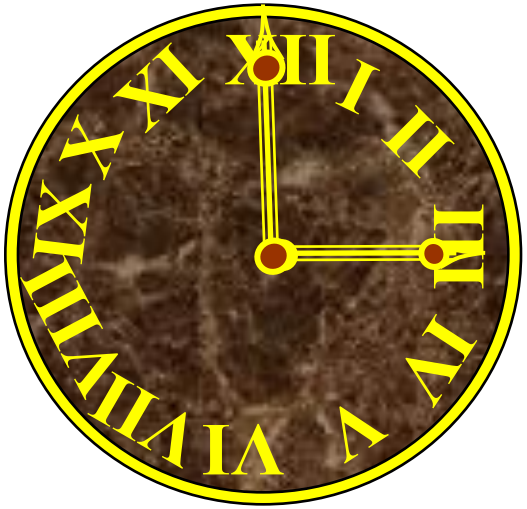

Лазарева Лидия Андреевна, учитель начальных классов, Рижская основная школа «ПАРДАУГАВА», Рига, Латвия

# МОЛОДЦЫ!

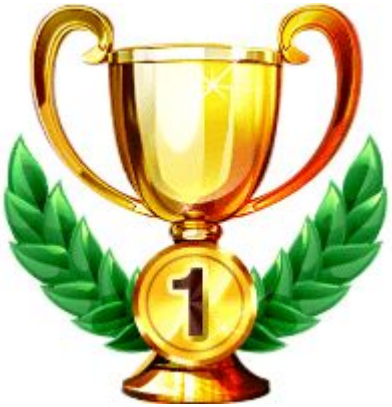