Серия «Гимнастика для ума»

Продолжи числовой ряд

Часть 2

Автор презентации: Фокина Лидия Петровна,
учитель начальных классов
МКОУ «СОШ ст. Евсино»
Искитимского района Новосибирской области
2016

© Фокина Лидия

Ребята!

Подумайте, какая закономерность использована при построении данных числовых рядов, и продолжите их. Для проверки кликните по карточке с вопросом.

Желаю удачи!

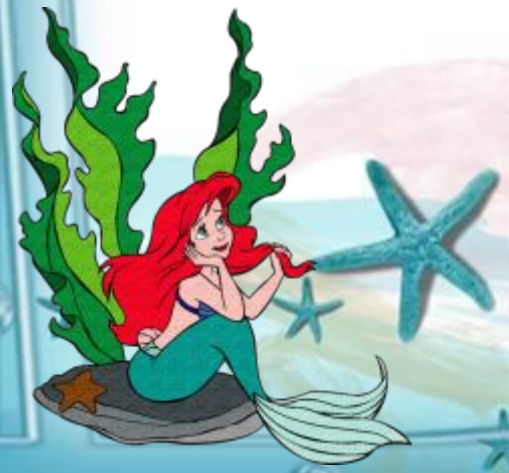

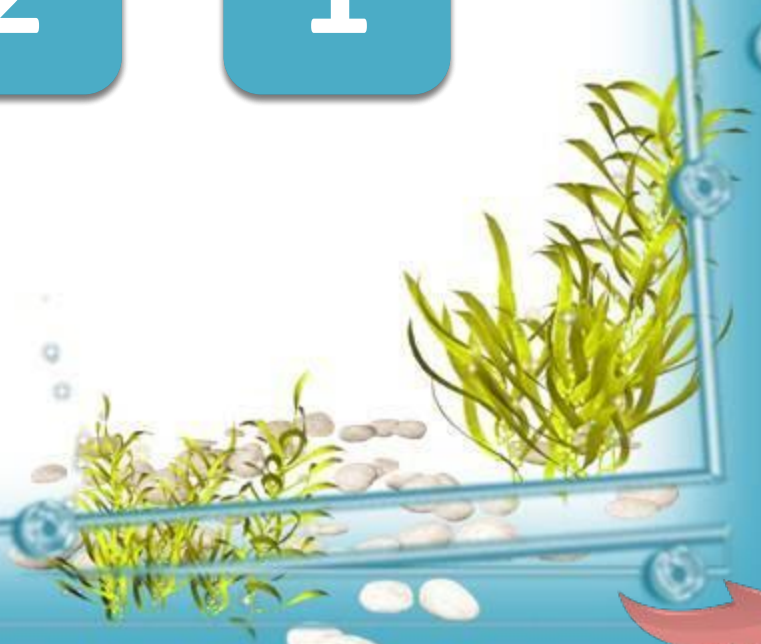

8 7 6 5

4 3 2 1

© Фоксина Лада

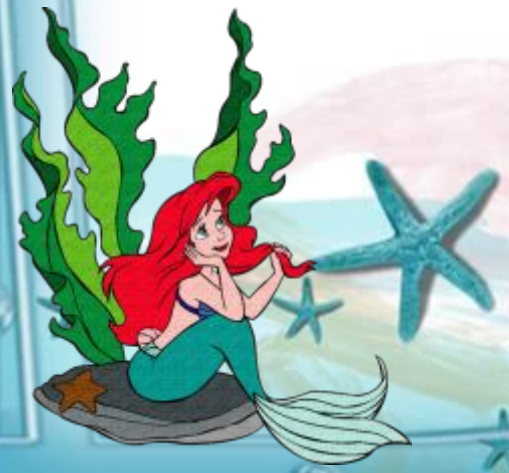

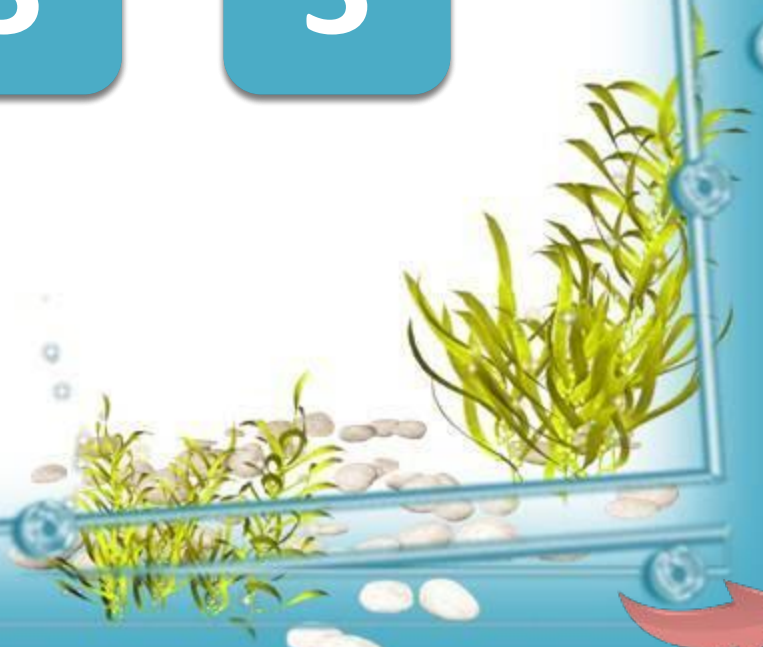

9 9 7 7

5 5 3 3

© Фоксина Лада

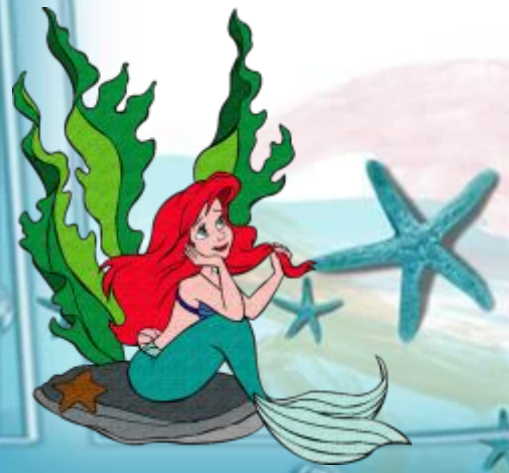

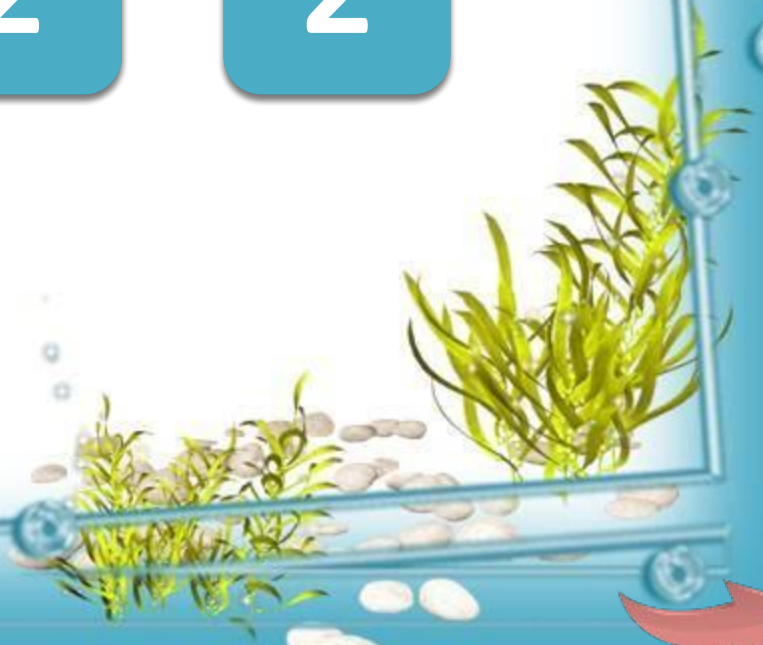

8 2 6 2

4 2 2 2

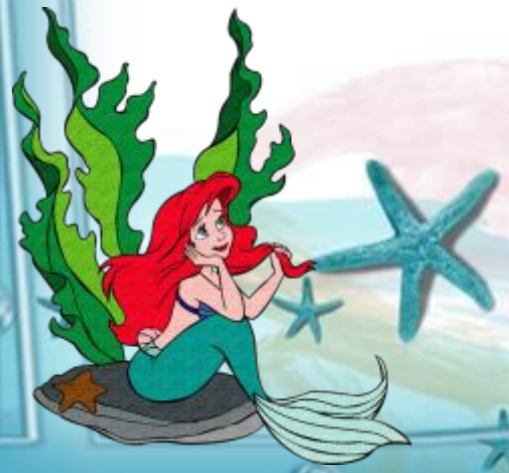

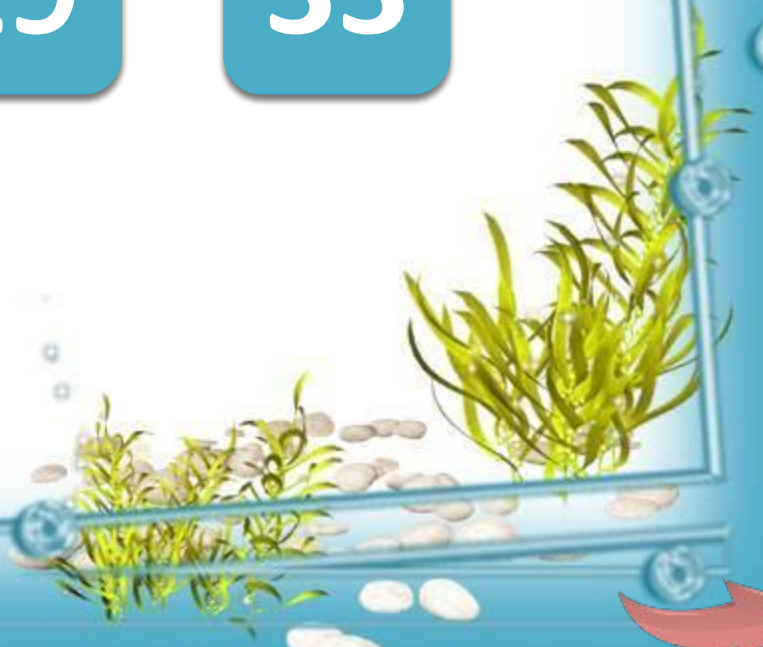

5 9 13 17

21 25 29 33

© Фоксина Лада

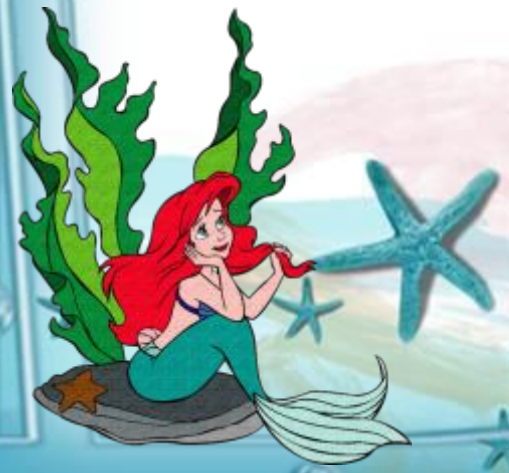

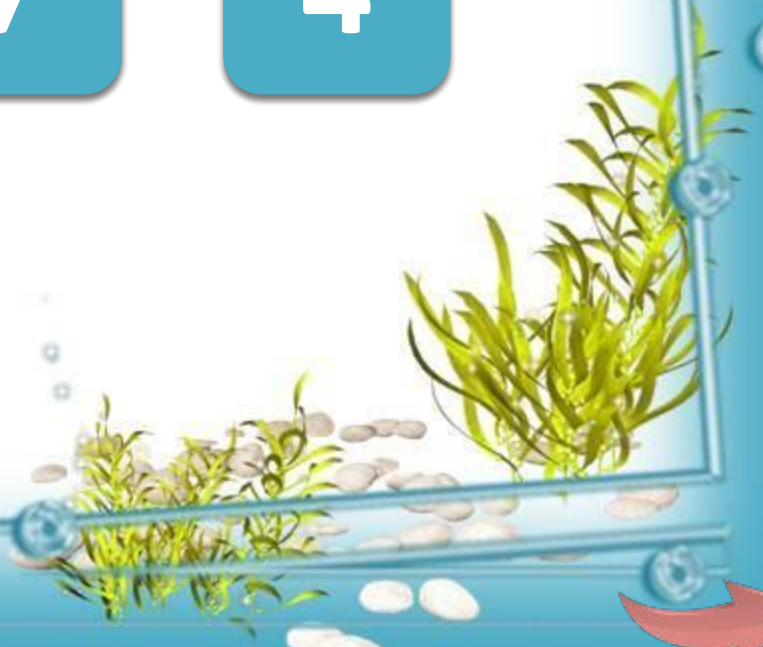

22 19 17 14

12 9 7 4

© Фоксина Лада

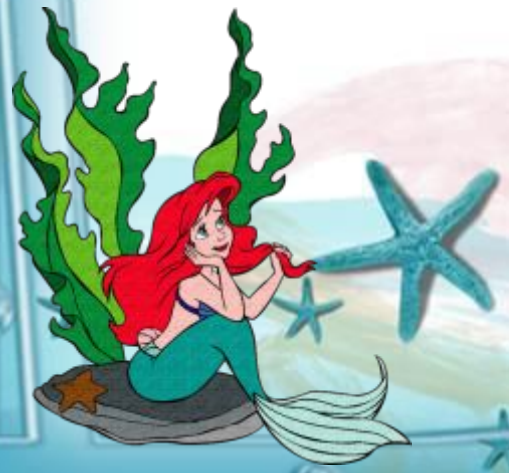

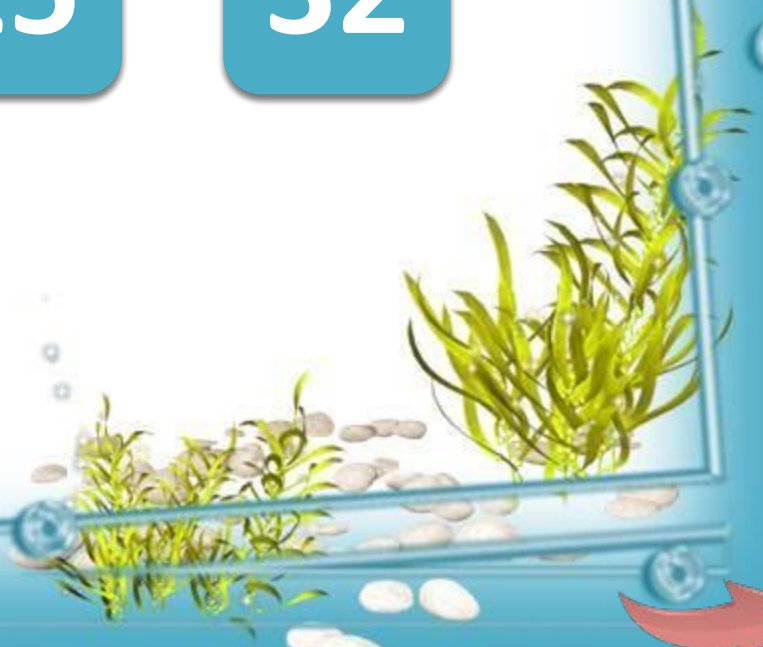

4

5

7

10

14

19

25

32

© Фоксина Лиза

Информационные источники

Языканова Е. В. Развивающие задания: тесты, игры, упражнения: 4 класс. М.: Издательство «Экзамен», 2015 (Серия «Учебно-методический комплект)

Рамка
Стрелка
Русалочка
Водоросли
Морской декор