Учитель начальных классов
ГБОУ Школа №1222 имени маршала И.Х.Баграмяна г. Москвы
Луковкина Татьяна Сергеевна

УМК «Начальная школа XXI века»

Шар.

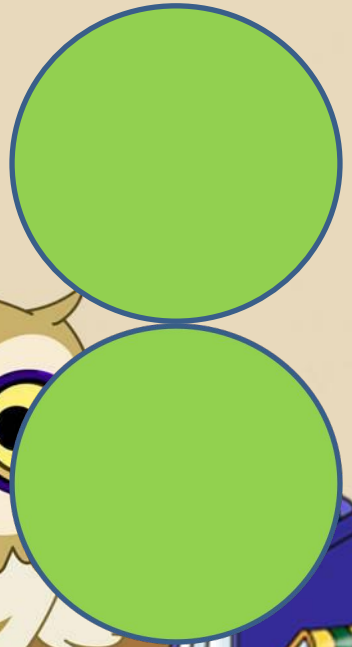

Куб.

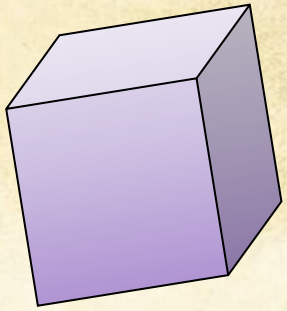

второе полугодие

1 класс

Тренажер по математике №1

Сложение и вычитание

Пуск

Использован шаблон создания тестов в PowerPoint

Реши выражение. Нажми на результат.

$$4 + 2$$

1 2 3 4 5

6 7 8 9 10

Реши выражение. Нажми на результат.

7 – 3

1 2 3 4 5

6 7 8 9 10

Реши выражение. Нажми на результат.

$$5 + 3$$

1 2 3 4 5

6 7 8 9 10

Реши выражение. Нажми на результат.

$$4 + 3$$

1 2 3 4 5

6 7 8 9 10

Реши выражение. Нажми на результат.

8 – 2

1 2 3 4 5

6 7 8 9 10

Реши выражение. Нажми на результат.

10 – 3

1 2 3 4 5

6 7 8 9 10

Реши выражение. Нажми на результат.

8 + 2

1 2 3 4 5

6 7 8 9 10

Реши выражение. Нажми на результат.

$$5 + 4$$

1 2 3 4 5

6 7 8 9 10

Реши выражение. Нажми на результат.

6 – 3

1 2 3 4 5

6 7 8 9 10

Реши выражение. Нажми на результат.

9 – 2

1 2 3 4 5

6 7 8 9 10

Реши выражение. Нажми на результат.

$$3 + 7$$

1 2 3 4 5

6 7 8 9 10

Реши выражение. Нажми на результат.

8 – 4

1 2 3 4 5

6 7 8 9 10

Реши выражение. Нажми на результат.

$$6 + 3$$

1 2 3 4 5

6 7 8 9 10

Реши выражение. Нажми на результат.

7 – 2

1 2 3 4 5

6 7 8 9 10

Реши выражение. Нажми на результат.

5 – 3

1 2 3 4 5

6 7 8 9 10

Реши выражение. Нажми на результат.

6 + 4

1 2 3 4 5

6 7 8 9 10

Результат теста

Верно: 16

Ошибки: 0

Отметка: Молодец!

ещё

Время: 0 мин. 17 сек.

Работа по учебнику стр. 11

8. Чем похожи и чем различаются записи?

5 + 3=**8** 7 + 6=**13** 4 · 2=**8** 6 · 3=**18**

5 − 3=**2** 7 − 6=**1** 4 : 2=**2** 6 : 3=**2**

Выполни вычисления.

9.

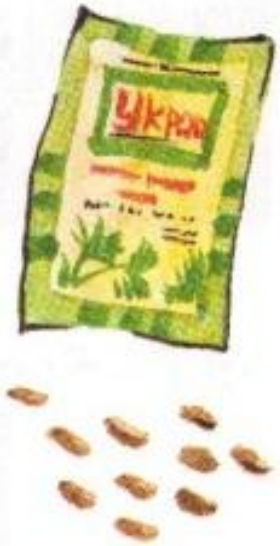

Митя посадил 10 семян укропа. Из них 8 семян дали ростки. Сколько семян не проросло?

Выбери запись для решения задачи.

10 + 8 10 − 8

Назовите предметы

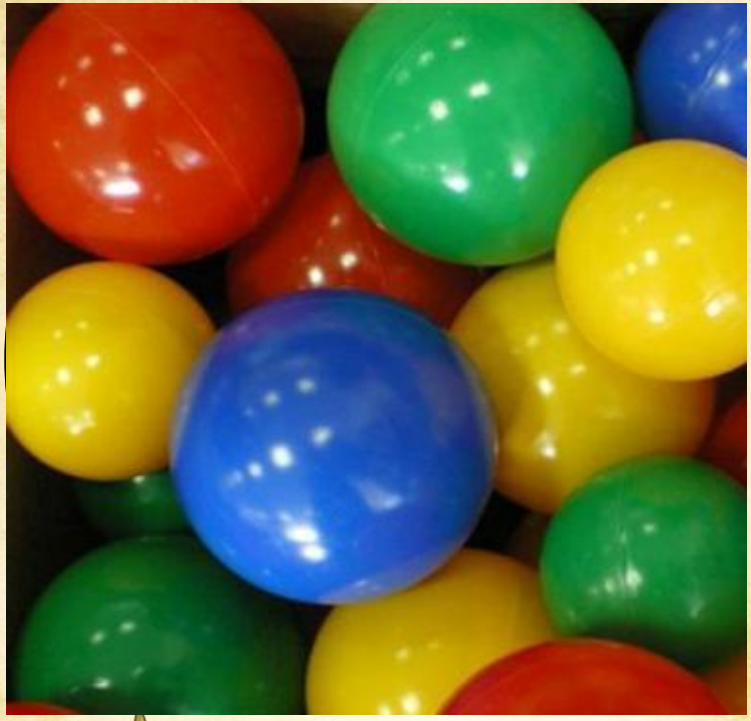

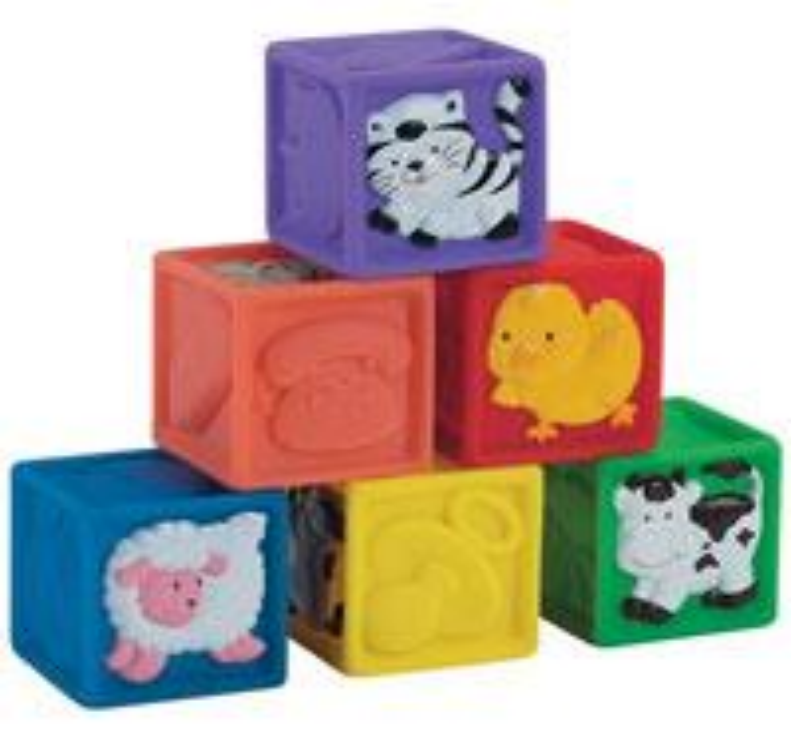

Шар похож на круг

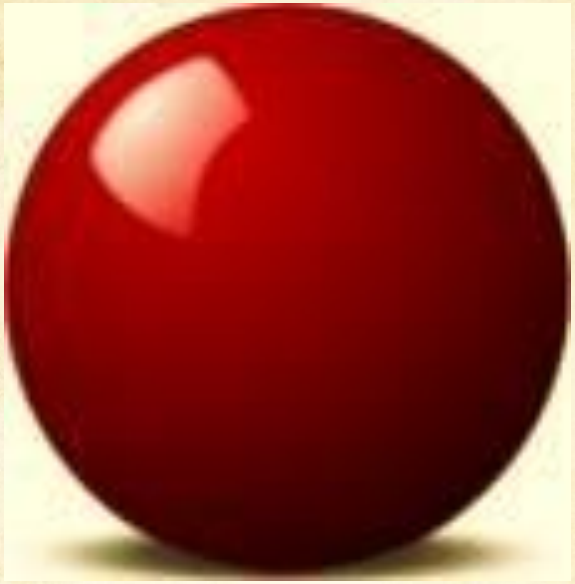

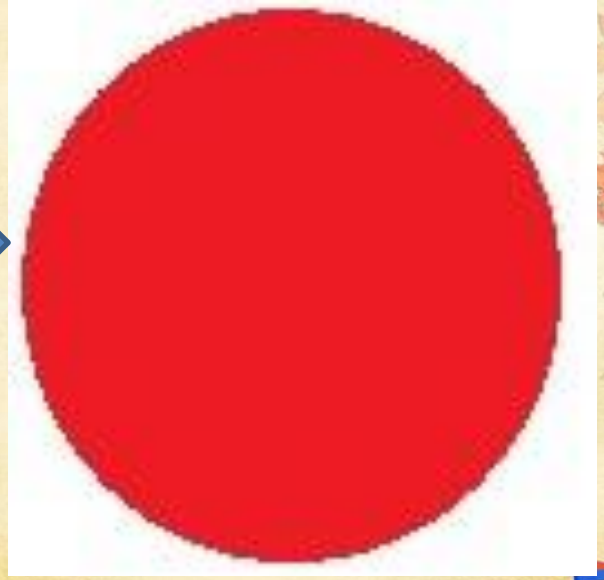

Куб похож на квадрат

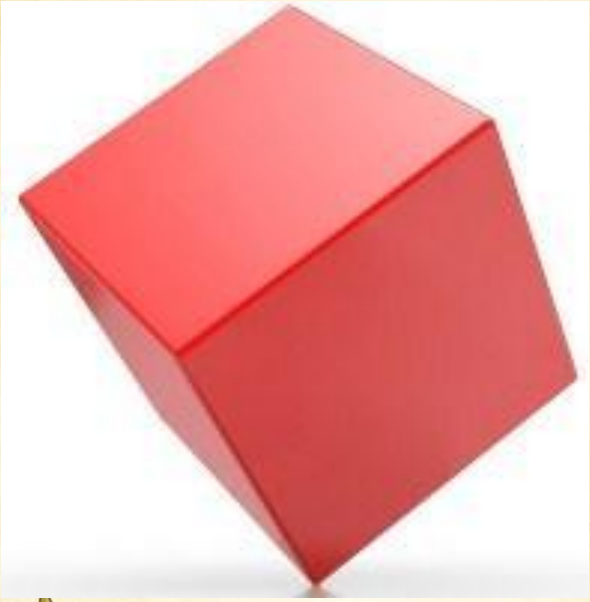

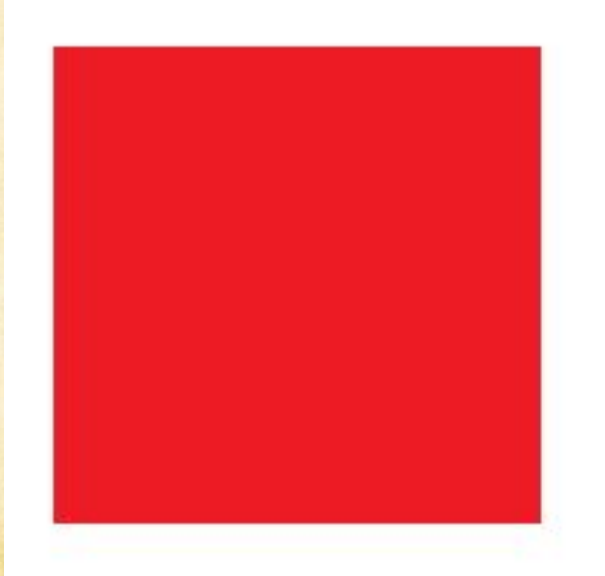

Чем отличаются круг и квадрат?

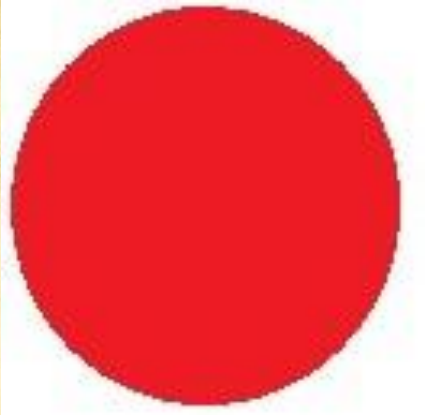

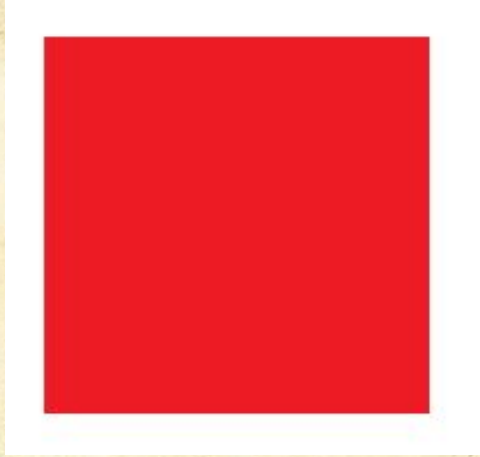

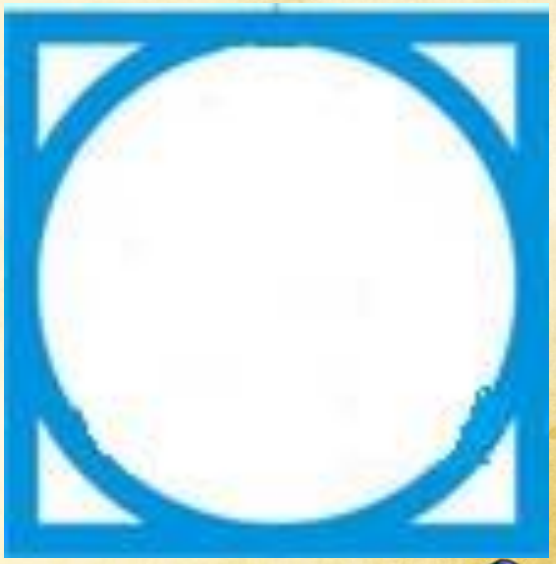

?

Чем отличаются шар и куб?

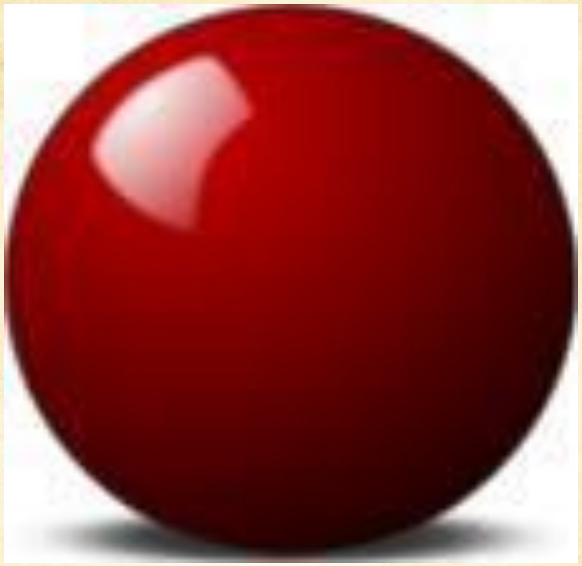

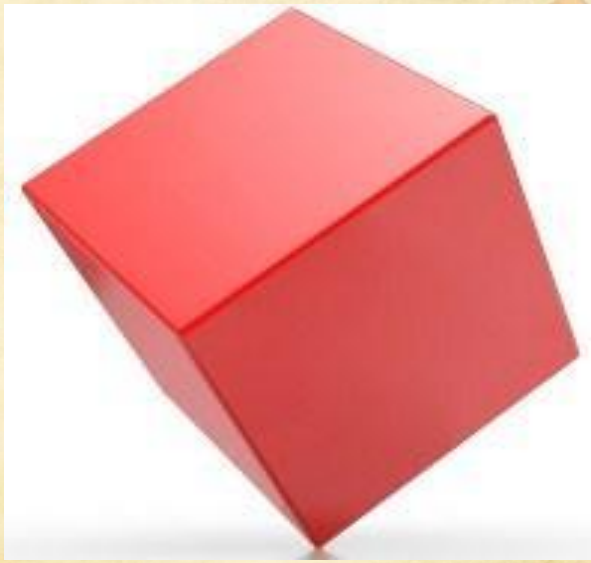

Чем круг отличается по форме от шара?

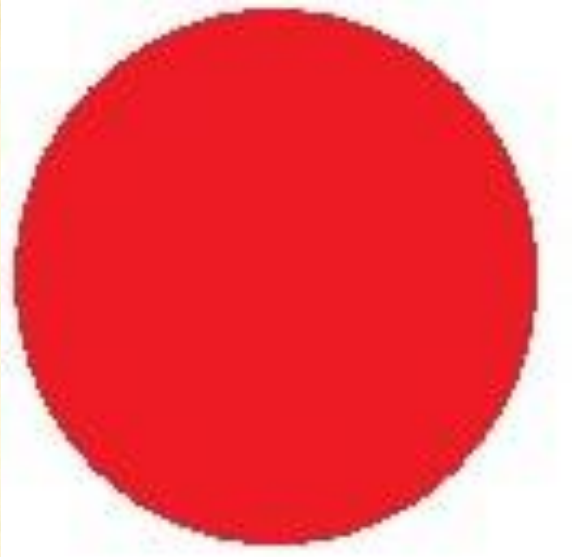

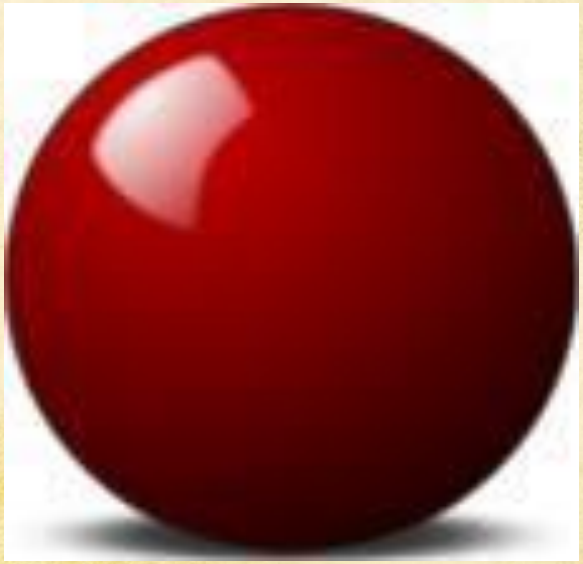

Круг плоский, а шар объемный.

Чем квадрат отличается по форме от куба?

Квадрат плоский, а куб объемный

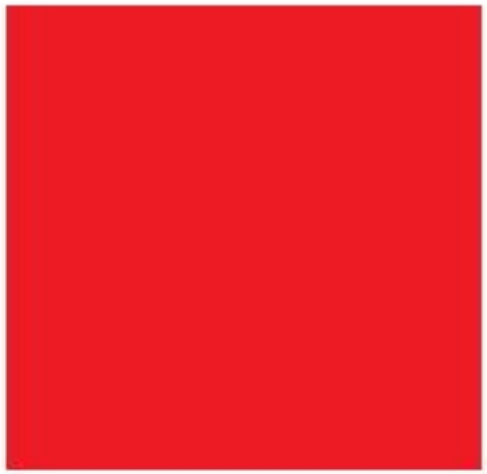

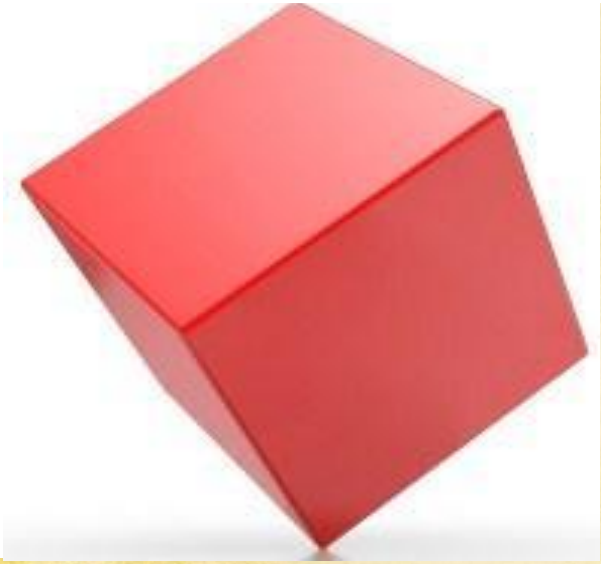

Круг и квадрат – плоские фигуры

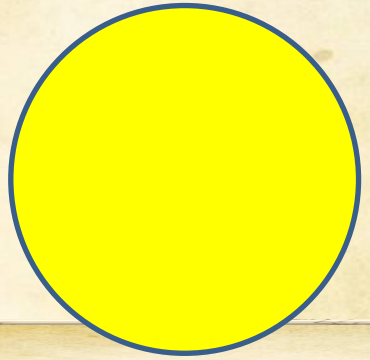

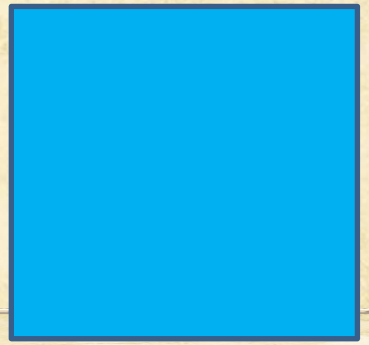

Шар и куб – объемные фигуры

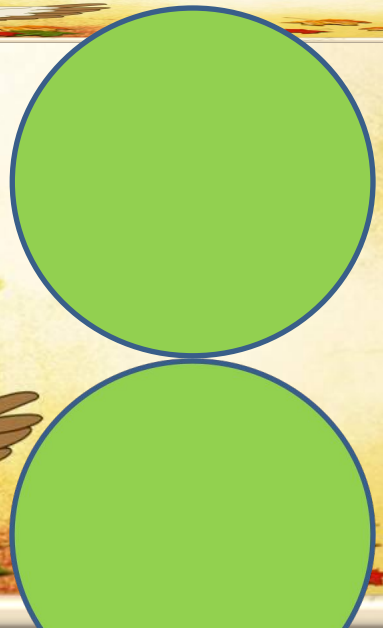

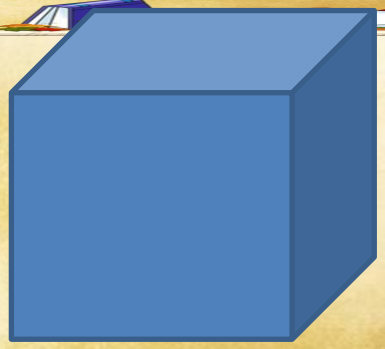

Шар можно катать

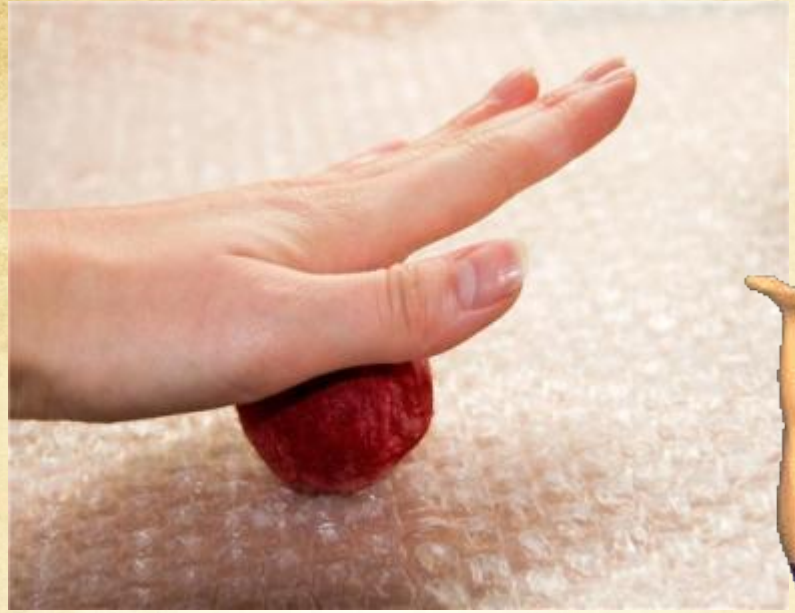

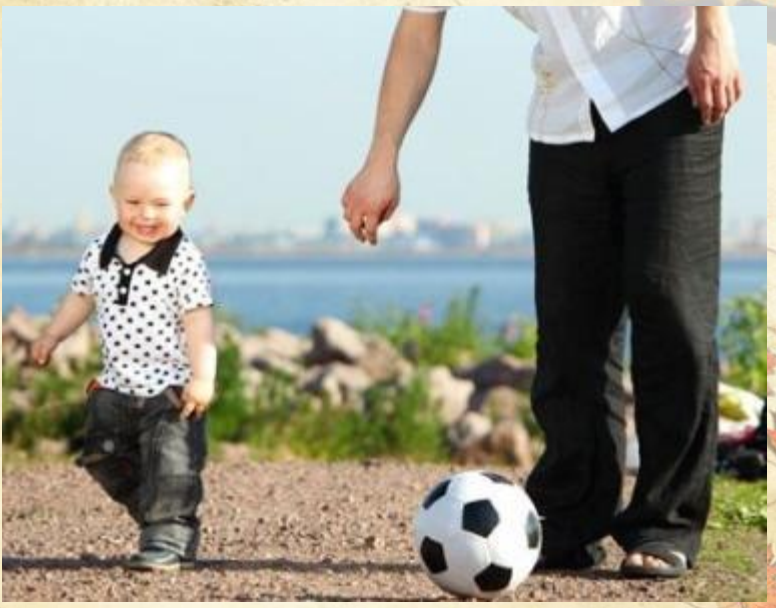

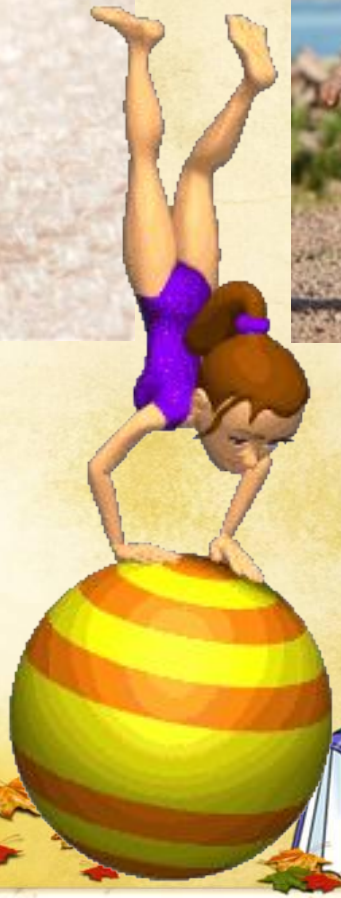

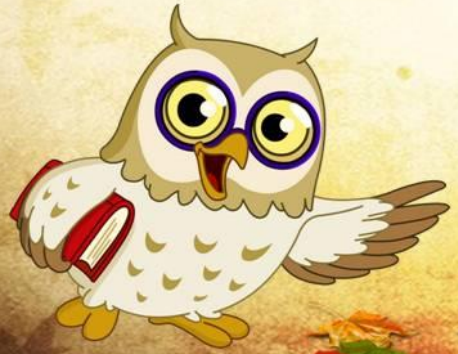

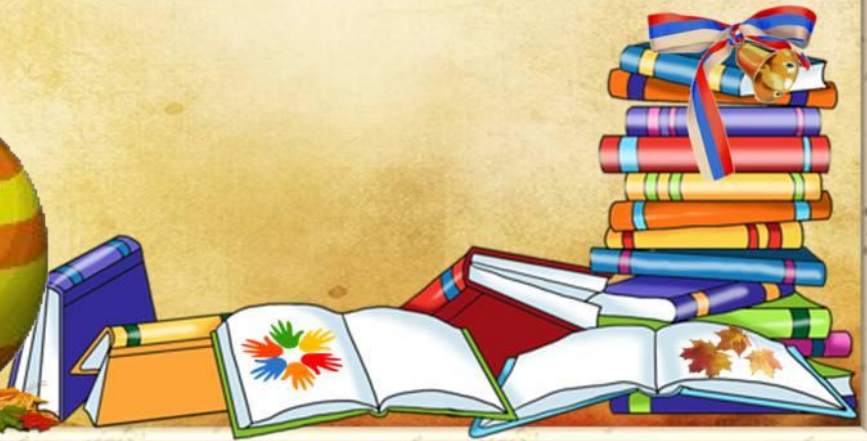

Из кубиков можно строить

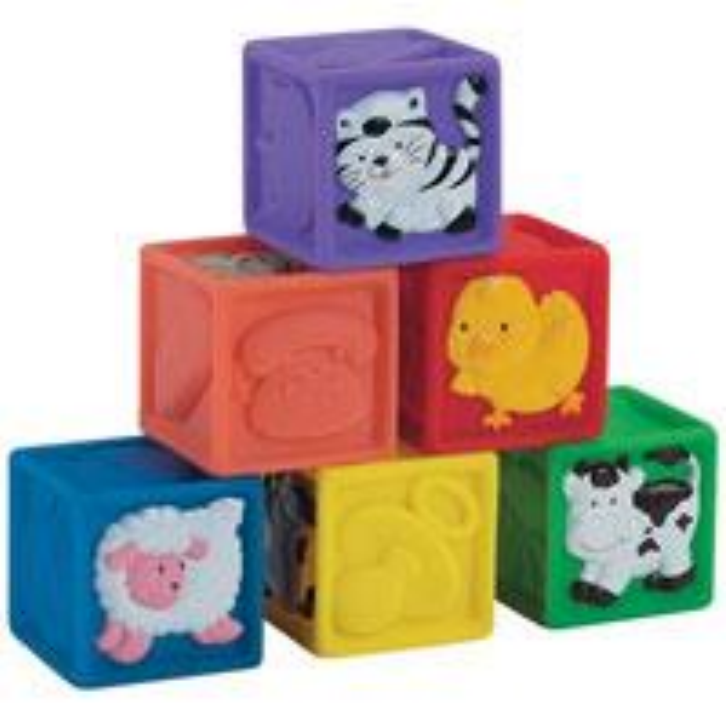

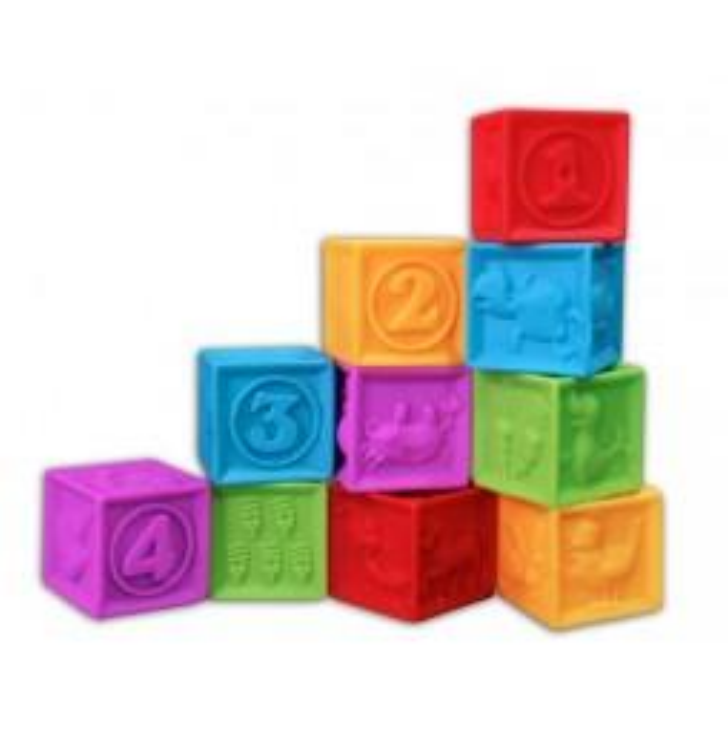

Работа по учебнику стр. 9

1.

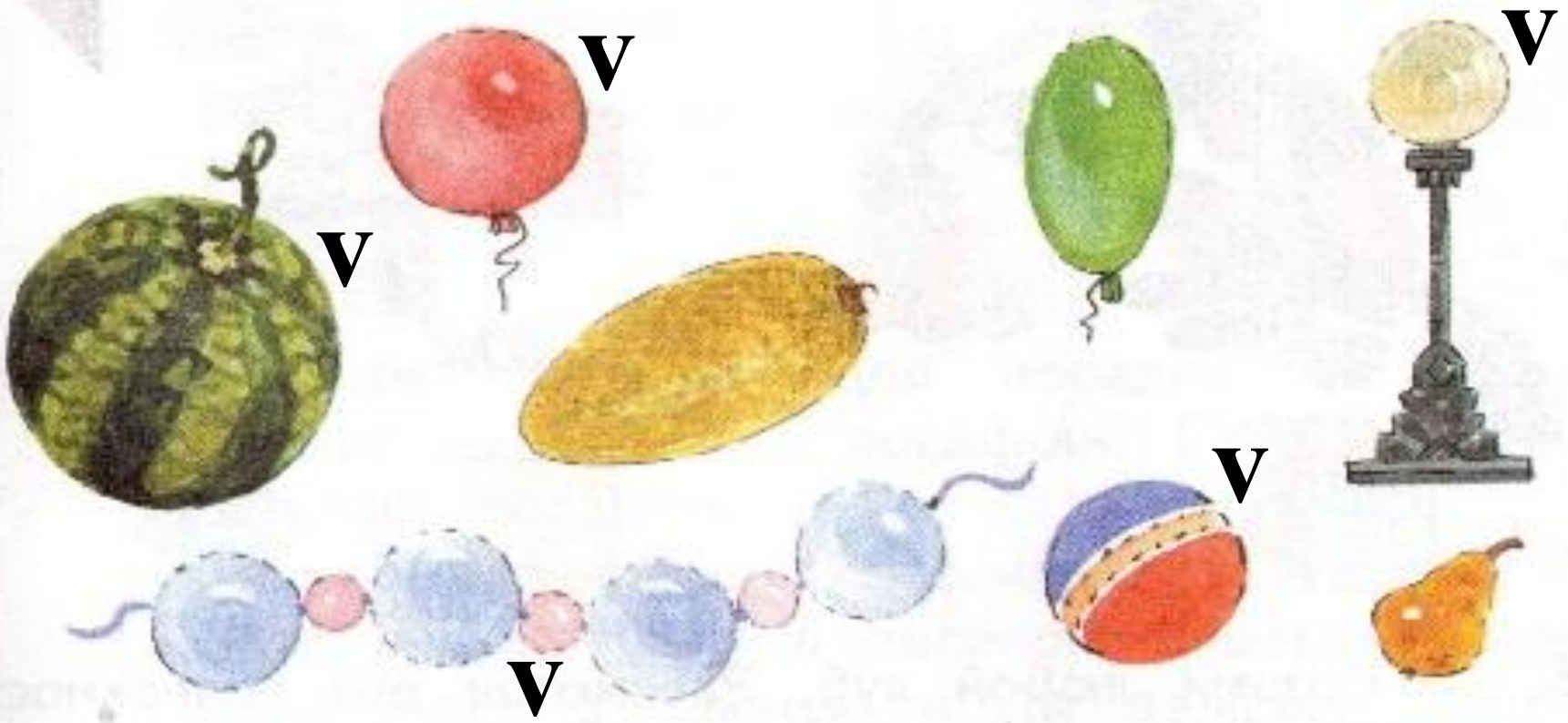

Какие предметы по форме похожи на шар?

Есть ли в твоём классе другие предметы, которые похожи на шар?

Работа по учебнику стр. 9

2.

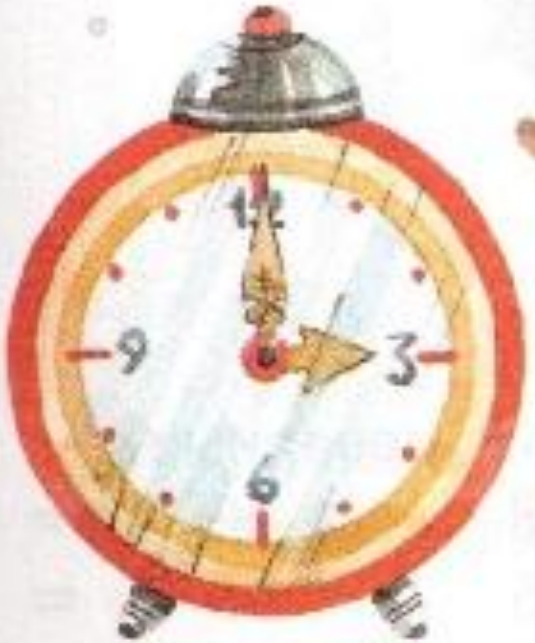

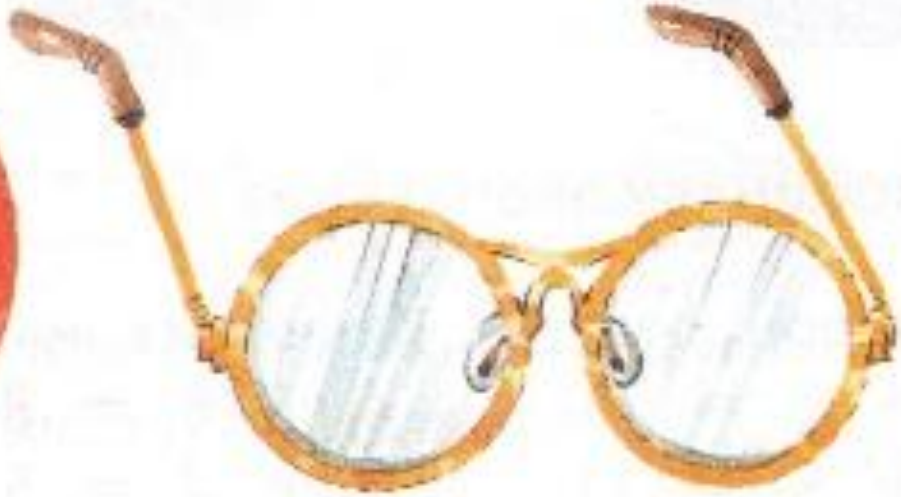

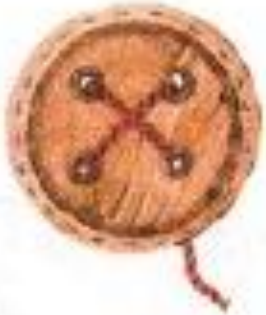

На какую фигуру похожи: циферблат будильника, стёкла очков, пуговица?

Работа в тетради стр. 7

1.

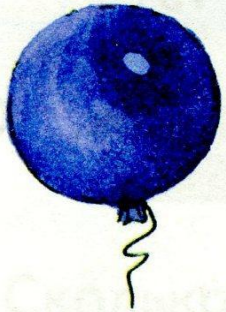

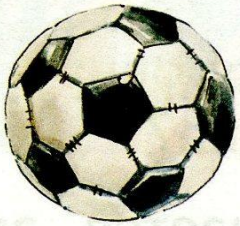

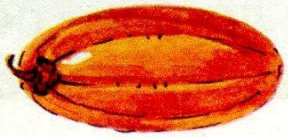

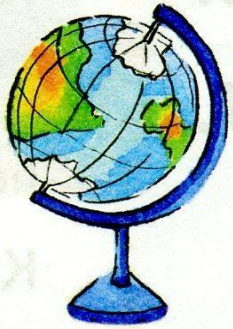

Какой предмет не похож на шар?

V

2.

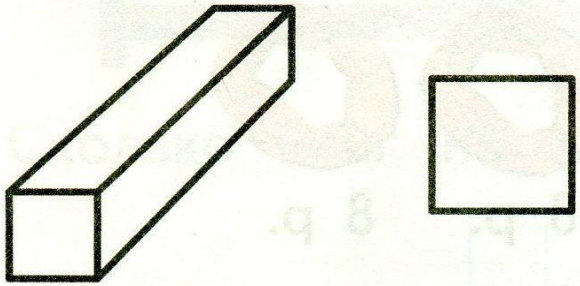

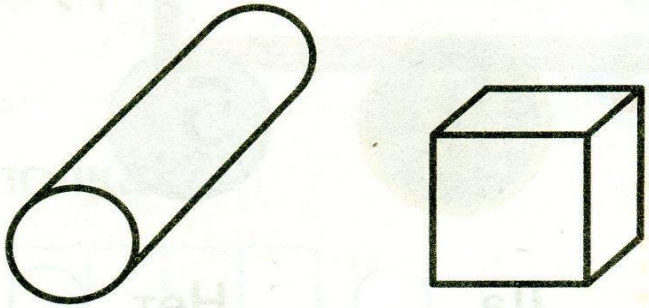

Найди и раскрась куб.

Работа в тетради
стр. 8 № 3

3. Из скольких ку́бов сложена каждая фигура?

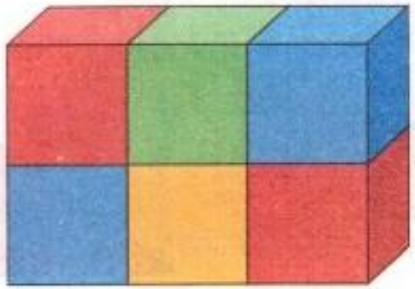

6

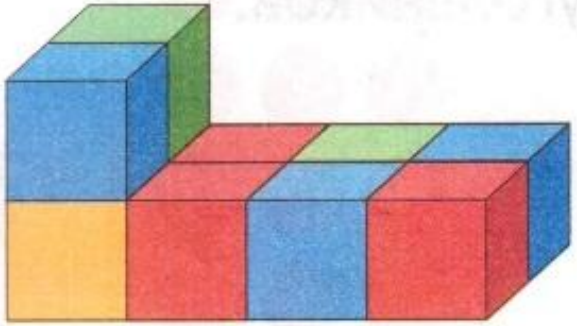

10

Работа в тетради стр. 8 № 7

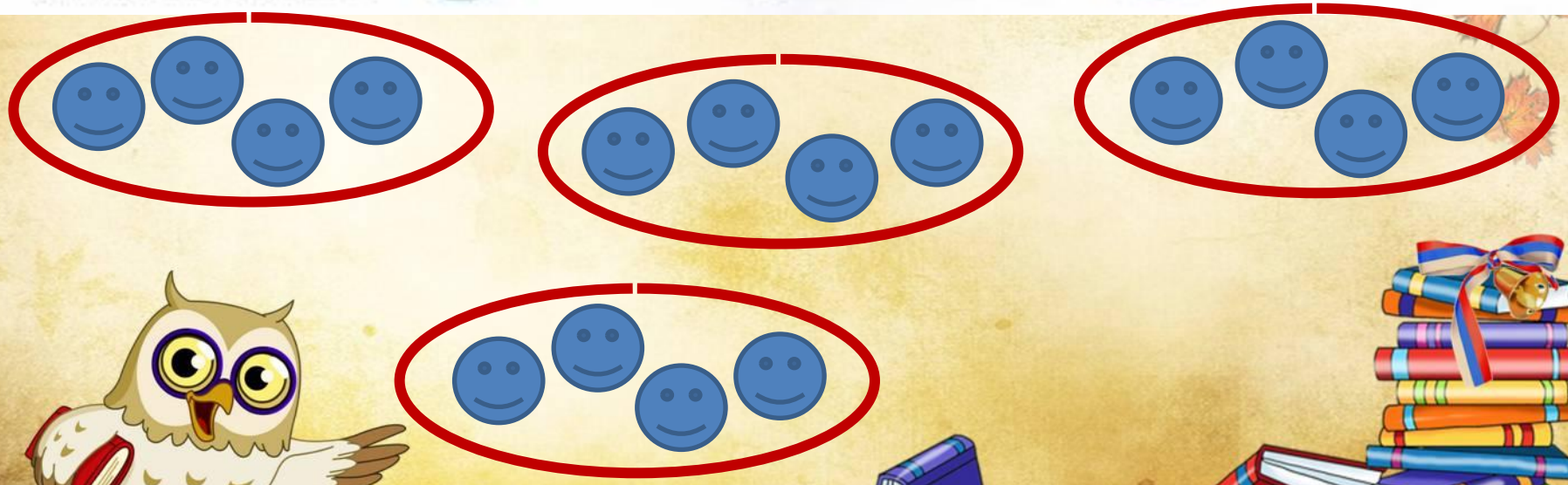

В 4 лодки сели поровну 16 человек. Сколько человек в одной лодке?

Каким действием решается задача?

Сложением ○ Вычитанием ○

Умножением ○ Делением ○ V **16:4=4 (чел.)**

Работа в тетради стр. 8 № 8

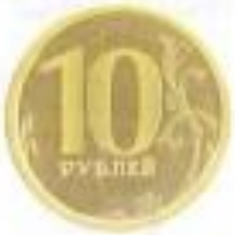

Хватит ли 15 рублей, чтобы купить 2 бублика?

+ 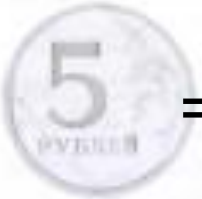

=15(руб.)

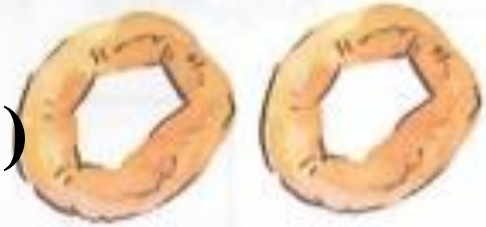

8 р. + 8 р.=16 (руб.)

Да ○ Нет V

Работа в тетради стр. 9 № 9
(работа в парах)

Каждая цифра в таблицах обозначает одну и ту же букву.
Впиши буквы в пустые клетки таблицы. Какое слово получилось?

3	5	1	4	2
О	Б	Р	А	З

2	4	5	3	1
з	а	б	о	р

Задания для самоподготовки в тетради

стр. 8 № 4, 5, 6

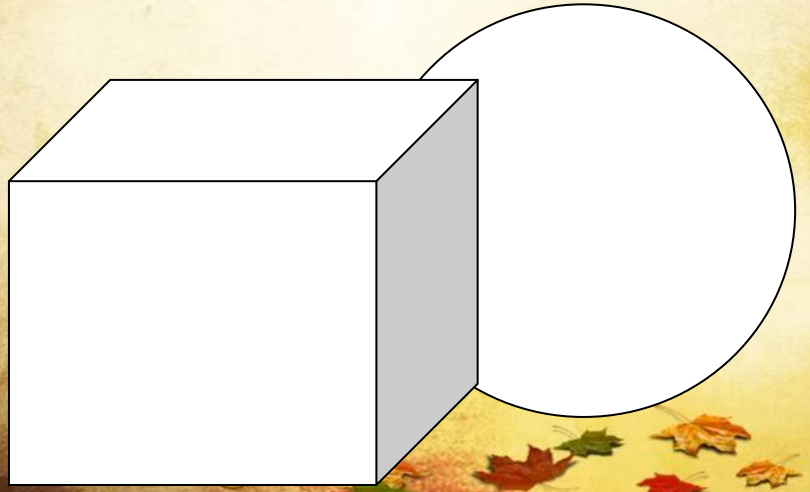

Рефлексия

Мне все понятно.
Я молодец!

У меня не всё получилось, но я старался!

Мне надо быть внимательнее!

http://aida.ucoz.ru

Автор шаблона

Ранько Елена Алексеевна

→ *R-Elena*

учитель начальных классов, МАОУ Лицей №21 г. Иваново

http://pedsovet.su/load/393-1-0-37583

Интернет – ресурсы для выполнения шаблона:

http://0701.nccdn.net/1_5/2f0/0b8/0e7/HiRes.jpg

сова

http://antalpiti.ru/files/99604/knigi.3.png

книги

http://img-fotki.yandex.ru/get/6413/136487634.65a/0_a9292_e2d3ddfe_XL.png

листья внизу

http://img-fotki.yandex.ru/get/6610/21197587.29/0_96737_f8268728_L.jpg

листья справа

http://i054.radikal.ru/1005/2d/09f78a31f0d3.jpg

колокольчик

Автор тренажёра «Сложение и вычитание № 1» (слайды 2-19)

Епанчинцева И.С.,

учитель начальных классов МКОУ «Школа № 10» г. Ирбита

Для данного ресурса использованы фрагменты презентации по теме «Шар. Куб» (слайды 22-29)

Сеновой Натальи Владимировны,

учителя начальных классов МКОУ СОШ пгт.Вахруши Слободского района Кировской области

http://talia.ucoz.ru/load/nachalnoe_obuchenie/matematika/prezentacija_po_matematike_v_1_klasse_na_temu_shar_kub/2-1-0-755

СПАСИБО АВТОРАМ!

Интернет-ресурсы для выполнения презентации:

Картинка шаров http://tetra-toys.ru/image/cache/data/221-850x850.jpg

Картинки кубиков
http://d1jqecz1iy566e.cloudfront.net/med2/swt017.jpg

http://kidstuff.com.au/media/catalog/product/cache/1/image/255x/9df78eab33525d08d6e5fb8d27136e95/3/5/35031.jpg

http://fs00.infourok.ru/images/doc/231/66762/1/img10.jpg - картинка рефлексии

На уроке используется материал учебных пособий УМК «Начальная школа XXI века»

В.Н. Рудницкая Математика, 1 класс, учебник для учащихся общеобразовательных учреждений в 2 ч. Москва Издательский Центр «Вентана – Граф», 2015 г. ; часть вторая стр. 9, 11.

Печатная тетрадь Н.В. Рудницкая «Математика.1 класс. № 3», Издание: 4-е изд., перераб. - М.: Вентана - Граф, 2015; с. 8-9