СЛОЖЕНИЕ И ВЫЧИТАНИЕ

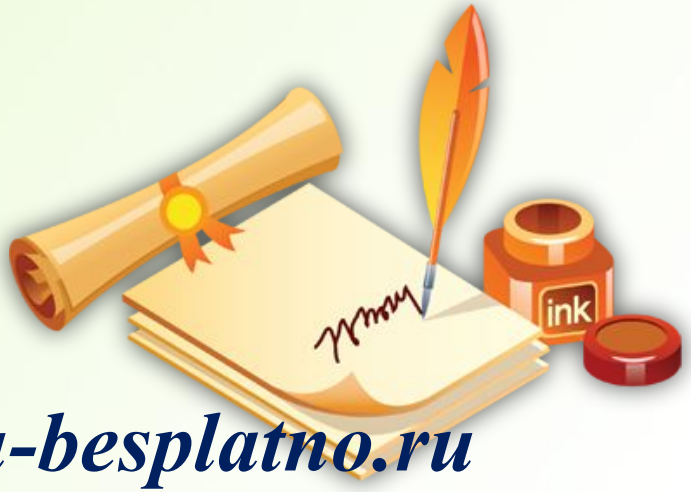

www.skachat-prezentaciju-besplatno.ru

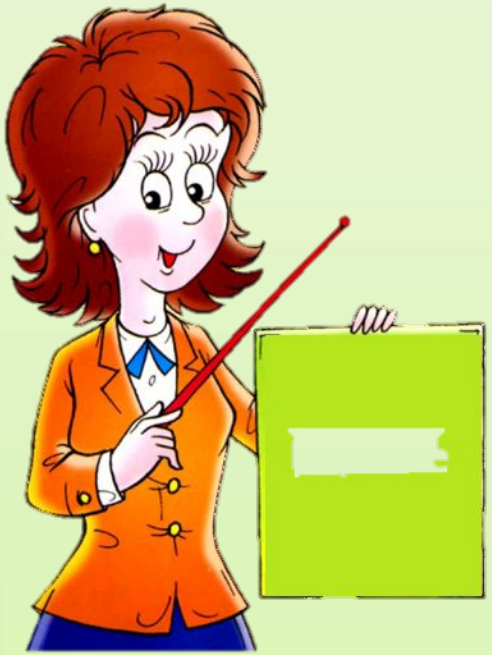

Сложение – это прибавление одного числа к другому.

Прибавляемые друг к другу числа называются ***слагаемыми.***

А результат сложения называется ***суммой.***

Знак «+» означает сложение

Слагаемое + Слагаемое = ***Сумма***

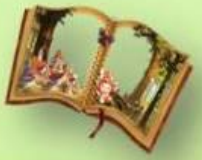

www.skachat-prezentaciju-besplatno.ru

Маша очень любит конфеты. И она решила посчитать, сколько конфет у нее есть.

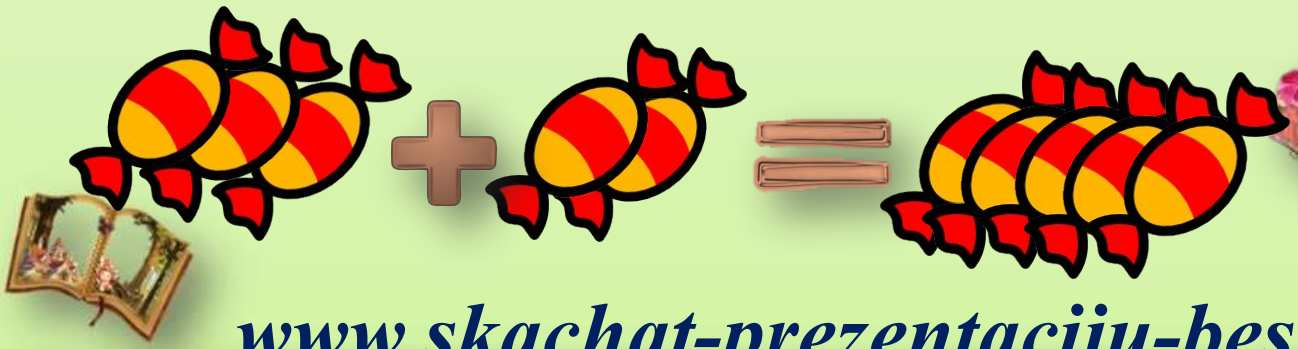

3 конфеты + 2 конфеты = 5 конфет

Получается:

3 – это первое слагаемое

2 – это второе слагаемое

5 – это сумма

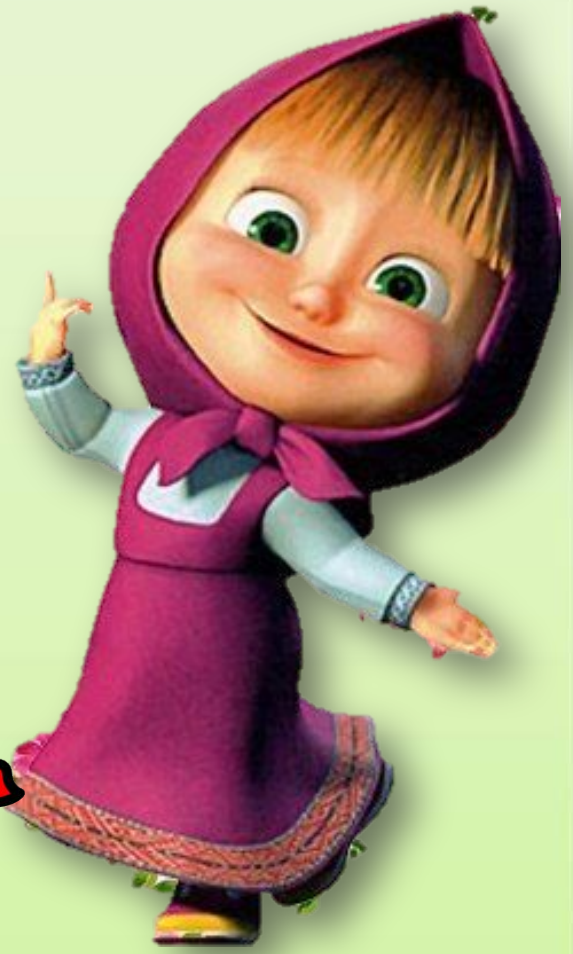

www.skachat-prezentaciju-besplatno.ru

Складывать можно все что угодно:

- Конфеты
- Фрукты
- Игрушки
- Предметы
- Одежду
- Разные фигуры
- Животных
- Людей и т.д.

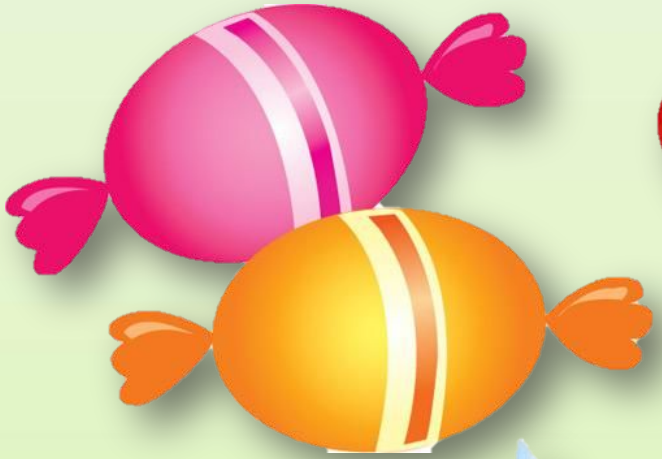

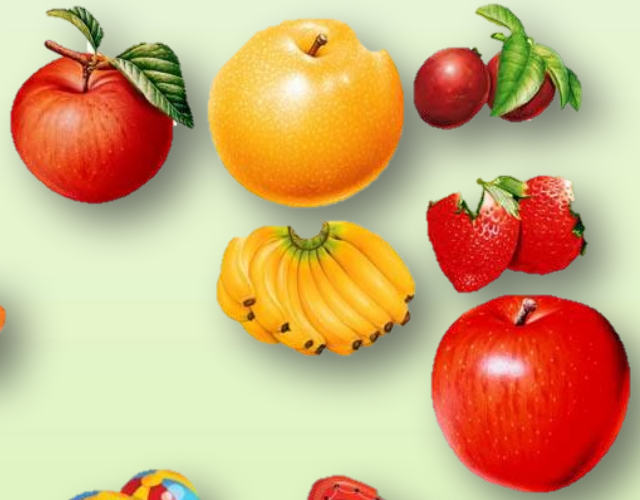

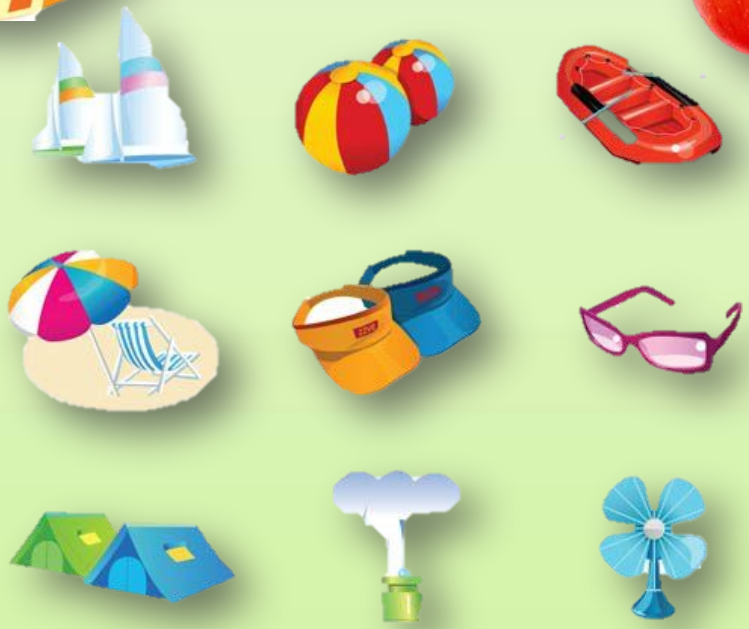

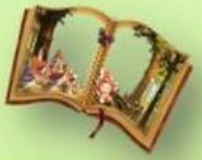

www.skachat-prezentaciju-besplatno.ru

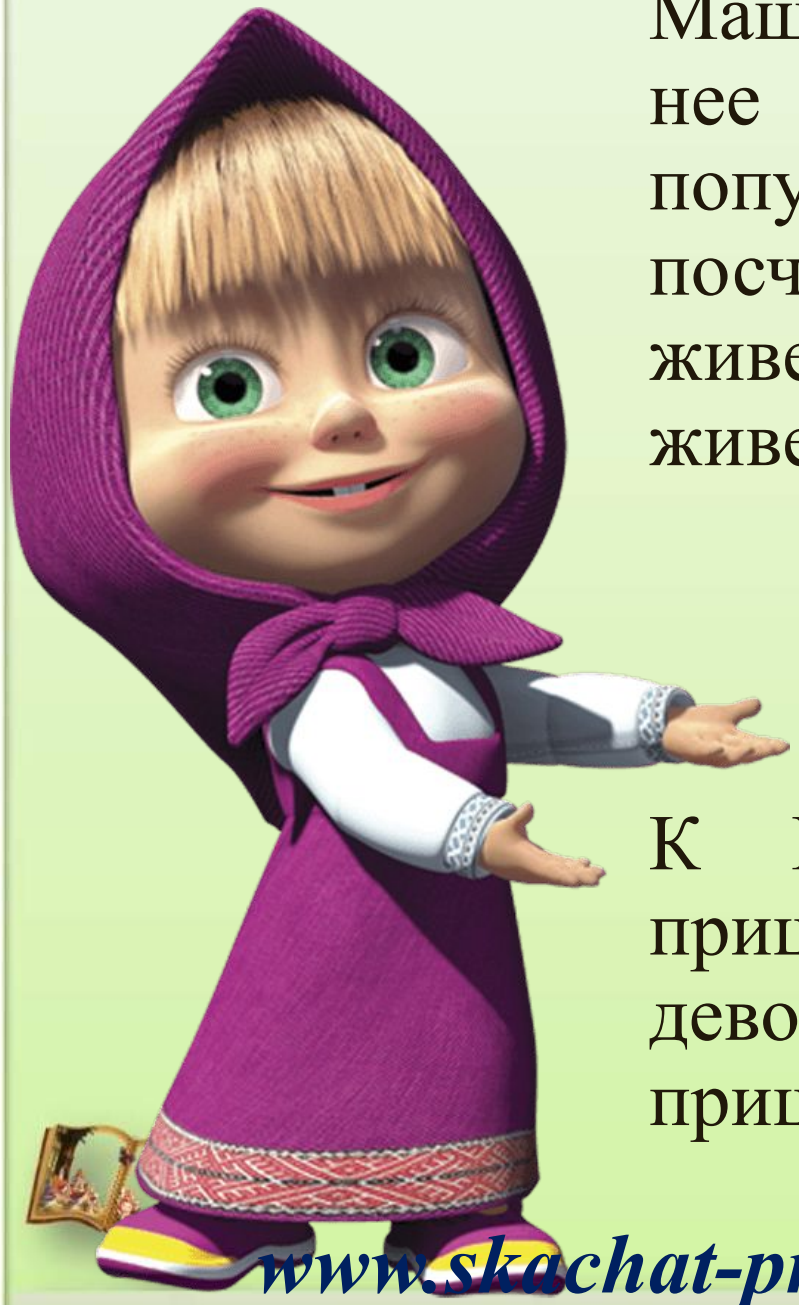

Маша очень любит животных. У нее дома живут 2 кошки и 1 попугайчик. (Давайте вместе посчитаем, сколько животных живет у Маши дома.) У Маши живет 3 животных.

К Маше на день рождения пришли ее друзья – 4 мальчика и 3 девочки. Сколько всего друзей пришло к Маше на праздник?

www.skachat-prezentaciju-besplatno.ru

(Теперь давайте решим другой пример.)

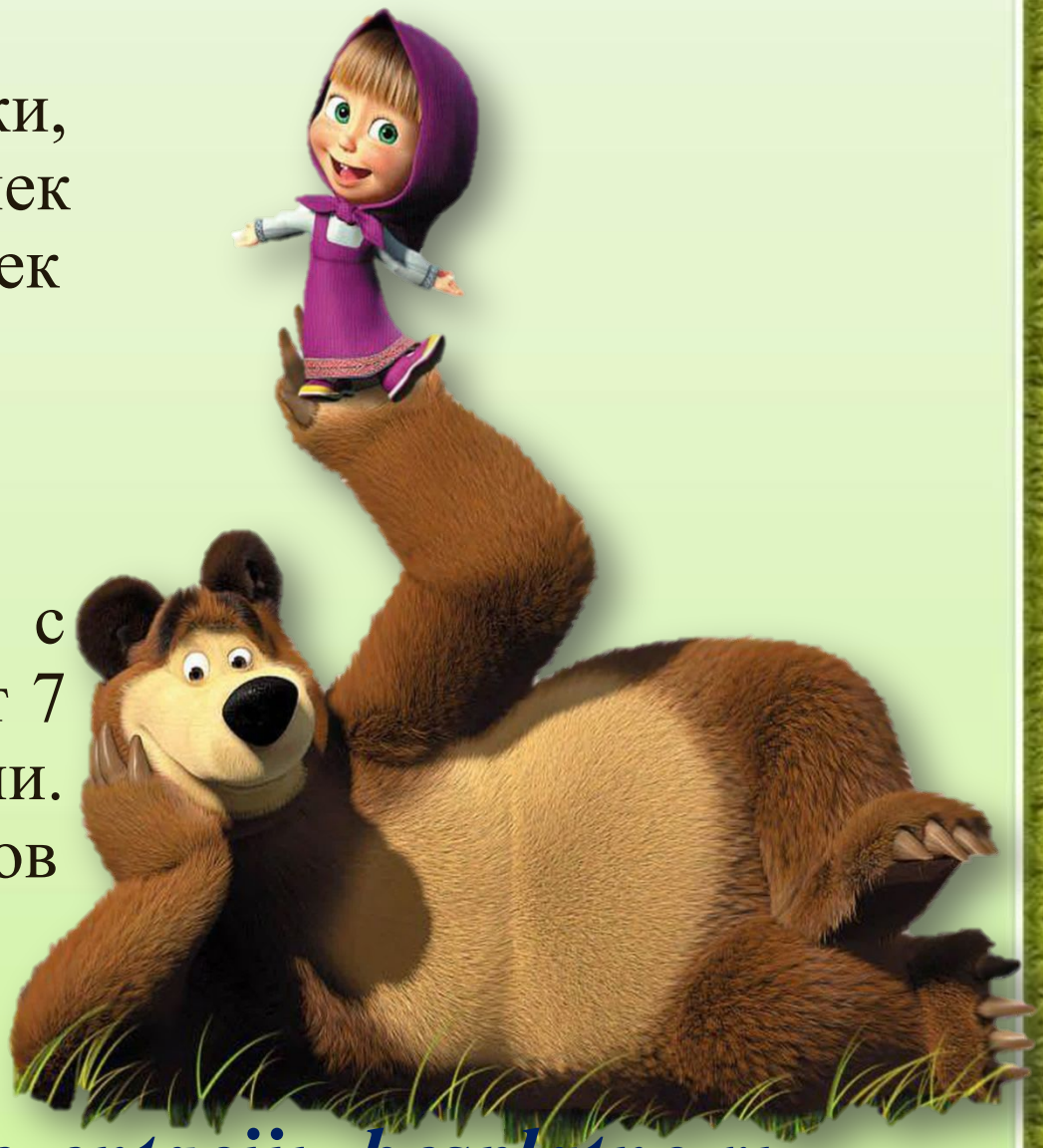

У Медведя есть 4 игрушки, а у Маши есть на 5 игрушек больше. Сколько игрушек есть у Маши?

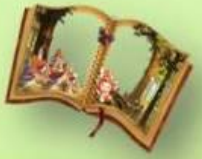

На столе стоит две вазы с фруктами. В одной лежит 7 яблок, а во второй 4 груши. Сколько всего фруктов лежит в обеих вазах?

www.skachat-prezentaciju-besplatno.ru

Чтобы быстро научиться складывать числа от 1 до 20, можно воспользоваться таблицей сложения.

3 + 4 = 7

Нужно запомнить, что числа можно складывать в любом порядке. Их сумма от этого не меняется.

5 + 7 = 12 и 7 + 5 = 12

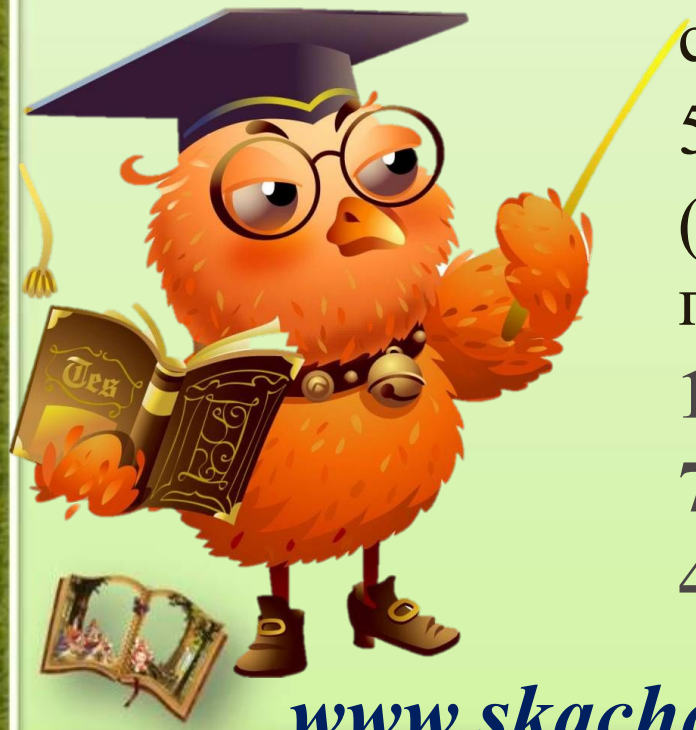

(Теперь самостоятельно посчитайте)

1 + 5 = 5 + 3 = 8 + 4 =

7 + 2 = 3 + 7 = 2 + 7 =

4 + 10 = 9 + 5 = 6 + 8 =

www.skachat-prezentaciju-besplatno.ru

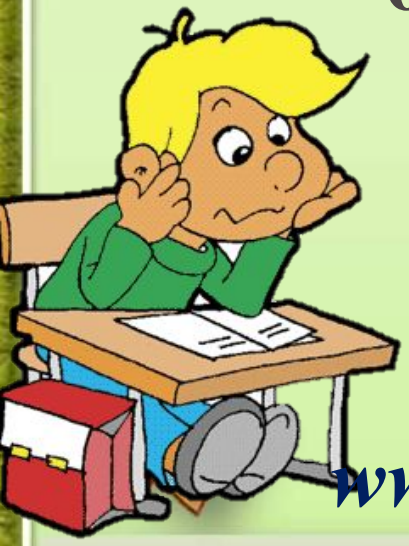

Медведь задал Маше задачки, но не все из них она решила правильно. Помогите Маше найти примеры, в которых она допустила ошибку.

9 + 3 = 12 5 + 2 = 6 7 + 4 = 11

3 + 1 = 5 8 +7 = 10 2 + 8 = 10

6 + 6 = 12 1 + 8 = 9 6 + 2 =8

www.skachat-prezentaciju-besplatno.ru

Вычитание – это действие, при котором одно число вычитается из другого. Это действие ***обратно*** сложению.

Число, от которого отнимают нужно называть ***уменьшаемым***. А число, которое отнимается – ***вычитаемым***.

Результат этого действия называется ***разностью.***

Знак «–» означает вычитание.

Уменьшаемое – Вычитаемое = Разность

www.skachat-prezentaciju-besplatno.ru

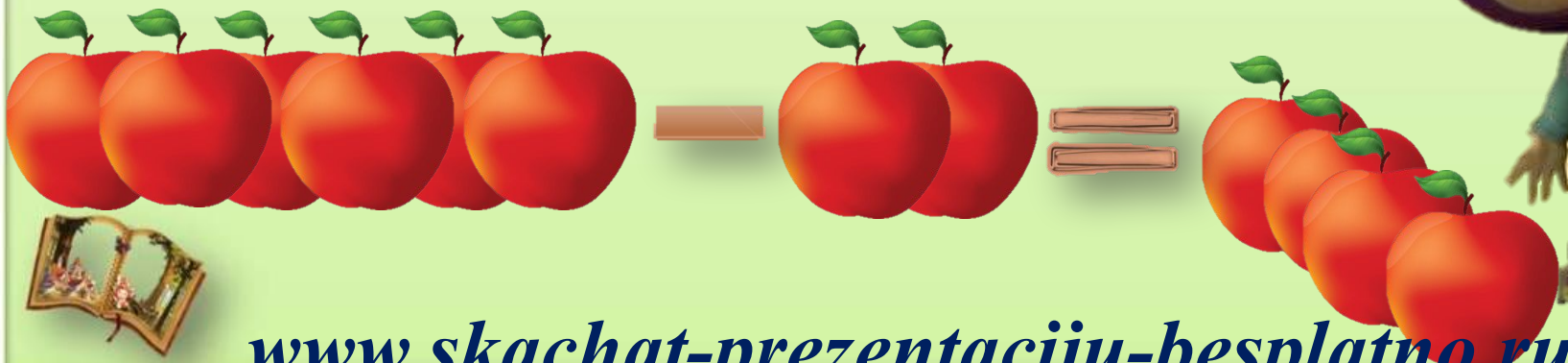

У Маши есть 6 яблок. 2 яблока она решила отдать Медведю. Теперь у Маши есть 4 яблока.

В этом примере

6 – это уменьшаемое число

2 – это вычитаемое число

4 – это разность.

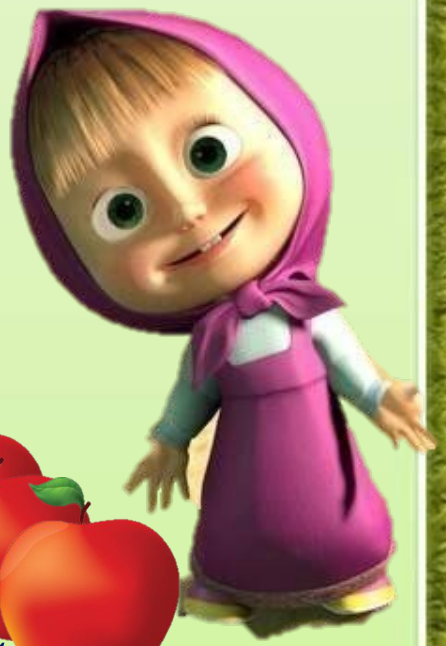

www.skachat-prezentaciju-besplatno.ru

Скажите, где в следующих примерах уменьшаемое/вычитаемое/разность?

13 – 6 = 7

11 – 3 = 8

4 – 4 = 0

8 – 5 = 3

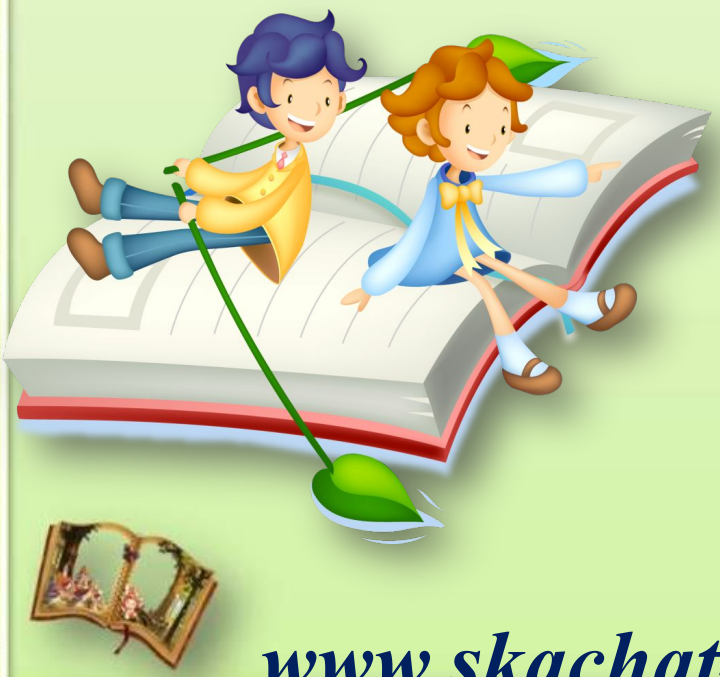

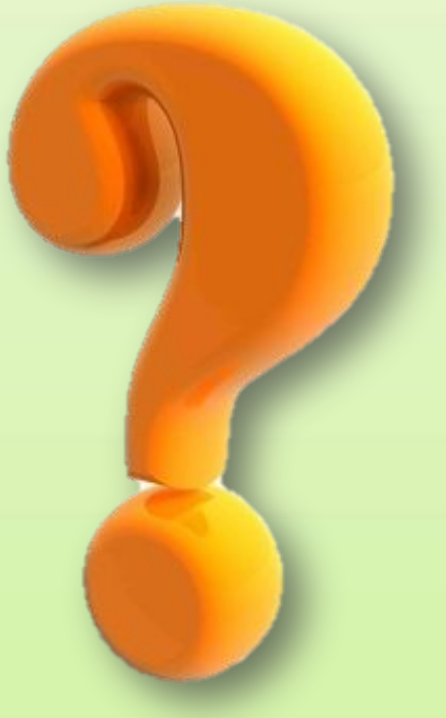

www.skachat-prezentaciju-besplatno.ru

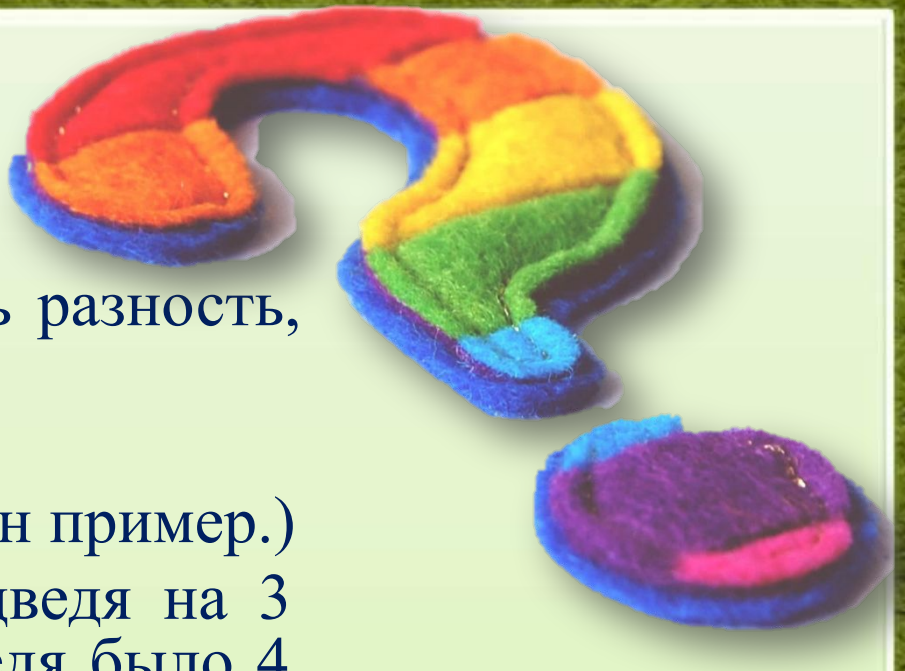

Если из уменьшаемого вычесть разность, мы найдем вычитаемое число.

(Теперь давайте решим еще один пример.)

У Маши есть 7 книг, а у Медведя на 3 книги меньше. Значит, у Медведя было 4 книги.

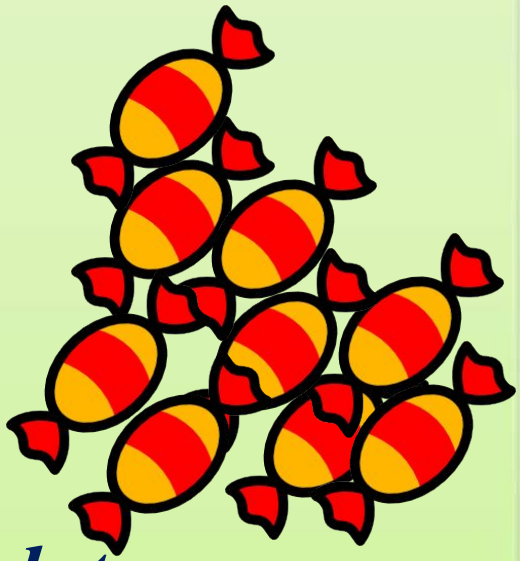

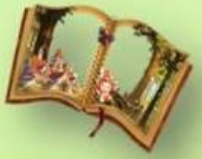

Маша дала Медведю 9 конфет. 4 из них были шоколадными. Сколько не шоколадных конфет дала Маша Медведю?

www.skachat-prezentaciju-besplatno.ru

Если к разности прибавить вычитаемое, то мы узнаем уменьшаемое число.

(Давайте вместе поможем Маше)

После того как Маша подарила 3 шарика Медведю у нее осталось 5 шариков. Сколько шариков было у Маши сначала?

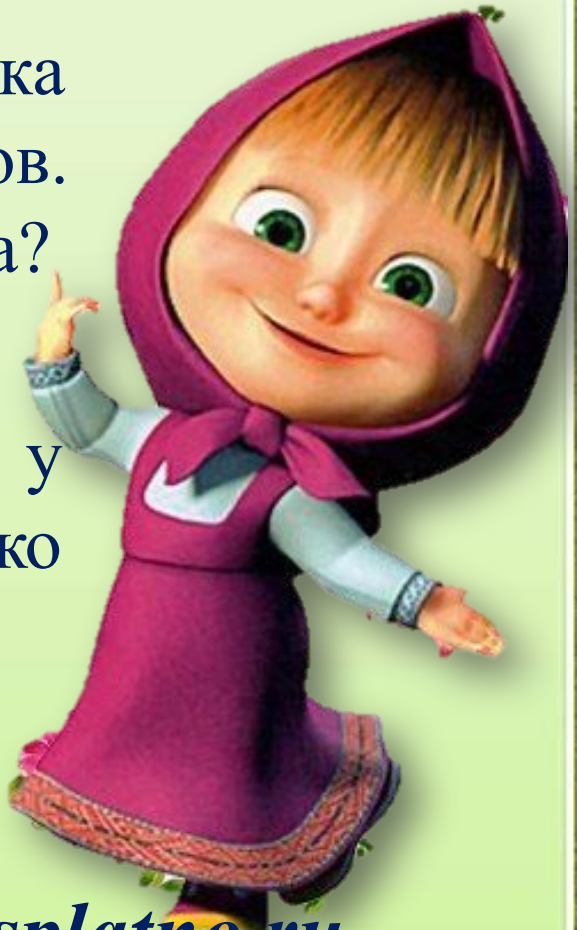

Медведь угостил Машу 1 конфетой и у него осталось еще 3 конфеты. Сколько всего конфет было у Медведя?

www.skachat-prezentaciju-besplatno.ru

Чтобы запомнить, как вычитать числа, можно воспользоваться такой табличкой.

5 – 2 = 3

Чтобы правильно пользоваться этой таблицей, нужно запомнить, что мы всегда из большего числа вычитаем меньшее число. Больше число всегда находится правее в натуральном ряду чисел.

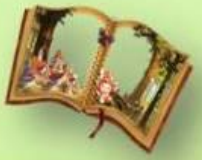

(Теперь при помощи таблицы давайте решим задачи)

3 – 1 = 2 – 2 = 9 – 2 =

7 – 2 = 6 – 5 = 1 – 1 =

5 – 4 = 4 – 3 = 5 – 5 =

www.skachat-prezentaciju-besplatno.ru

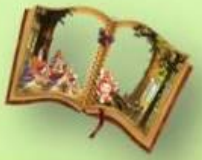

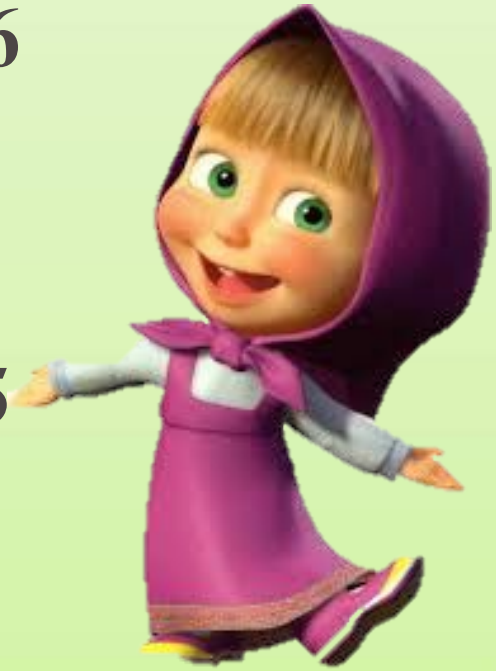

Маша решила примеры, которые ей дал Медведь. Но не все примеры решены правильно. Найдите правильно и неправильно решенные задачки.

5 + 3 = 8	**10 – 3 = 6**
7+2=9	**6 – 6 = 0**
4+5=7	**5 – 2 = 4**
8+2 = 10	**7 – 2 = 5**

www.skachat-prezentaciju-besplatno.ru