Тема: Сравнение дробей с одинаковыми знаменателями

Автор: учитель начальных классов
Чёрная Екатерина Сергеевна
МОУ СОШ №2 им. Героя Советского Союза А.В. Ляпидевского
Г.Ейска МО Ейский район

Устный счёт

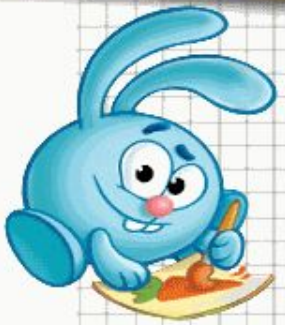

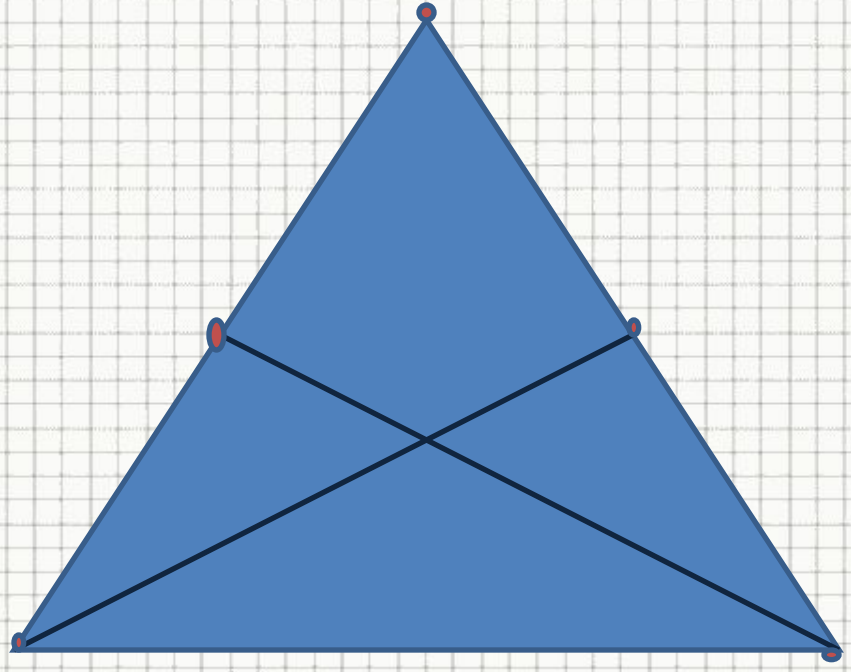

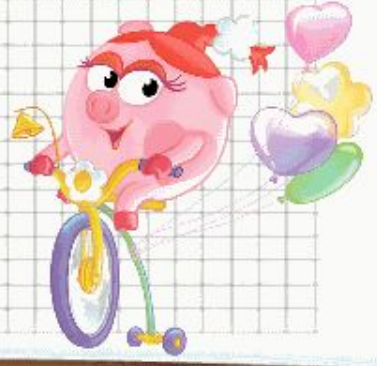

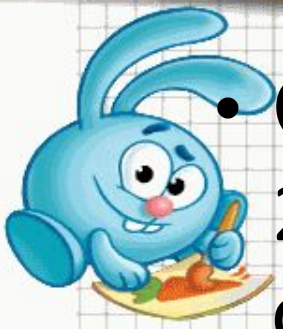

Сколько отрезков с отмеченными концами можно найти на рисунке?

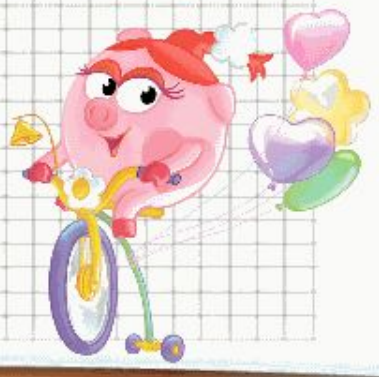

- Садовод заготовил 250 г семян астр и 240 г семян настурций. Семена астр он упаковал в пакеты по 5 г, а семена настурций – по 8 г.
- Объясните, что обозначают выражения:
- 250:5
- 240:8
- 250:5+240:8

Настурц

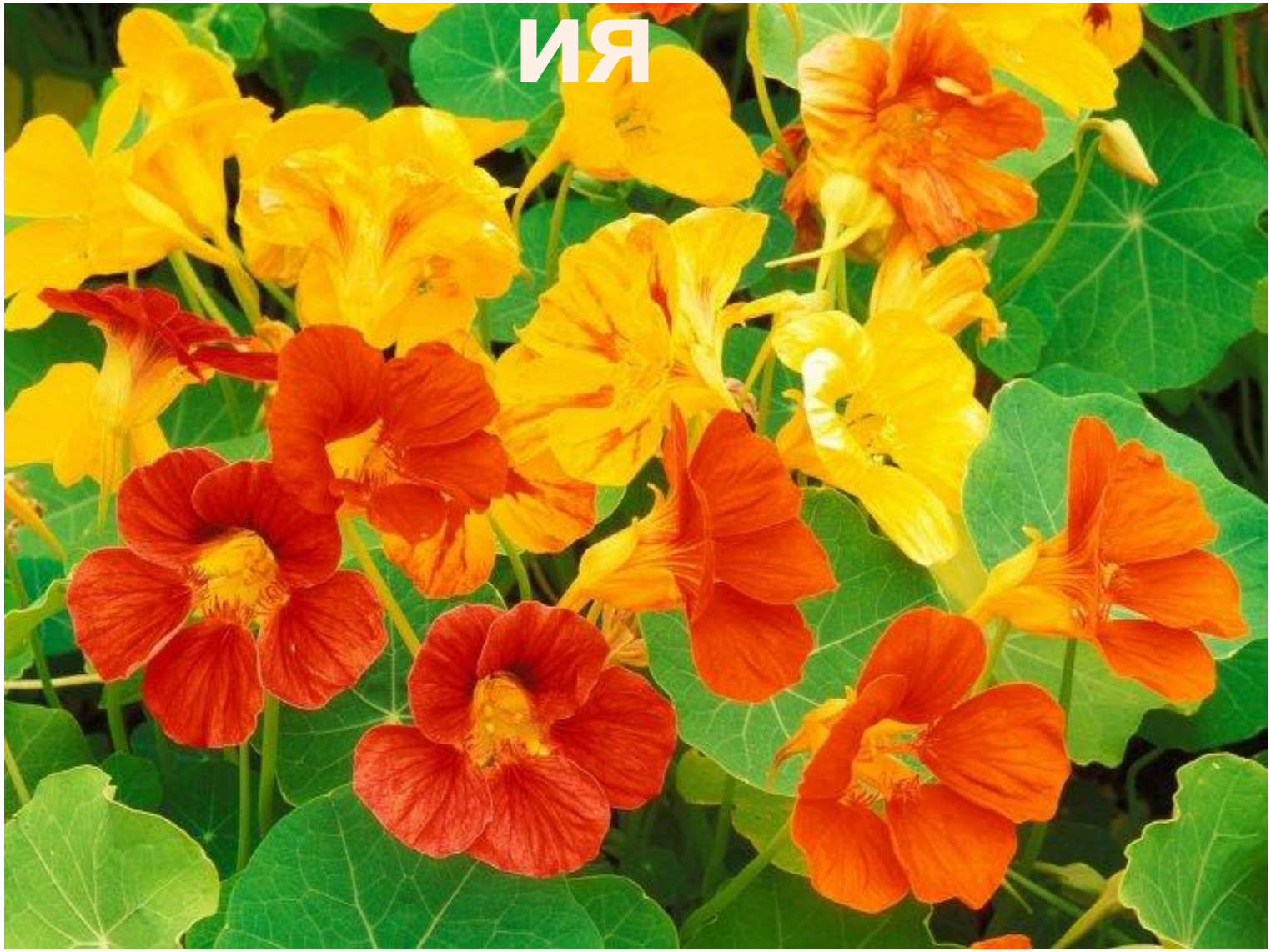

Прочитайте дроби

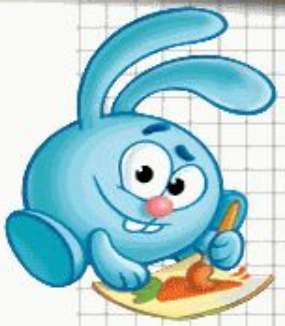

$$\frac{1}{5} \qquad \frac{3}{6} \qquad \frac{4}{8}$$

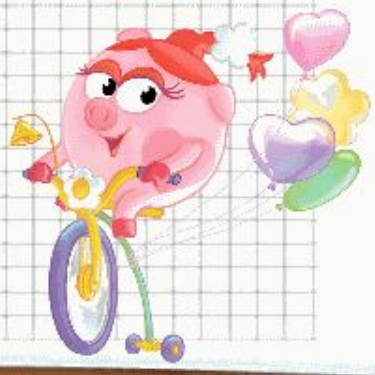

Сравните дроби

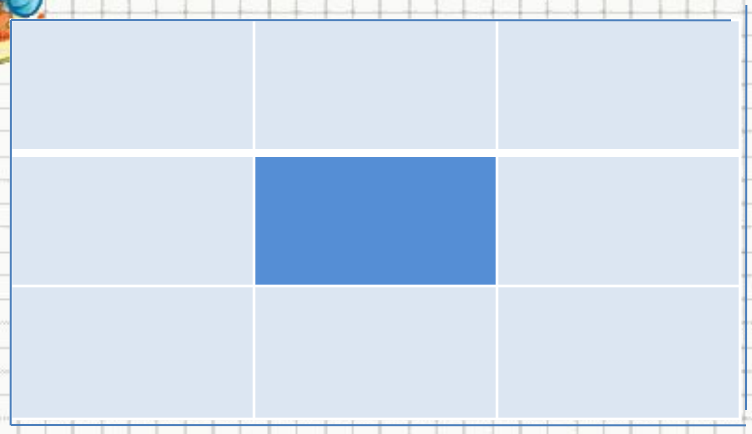

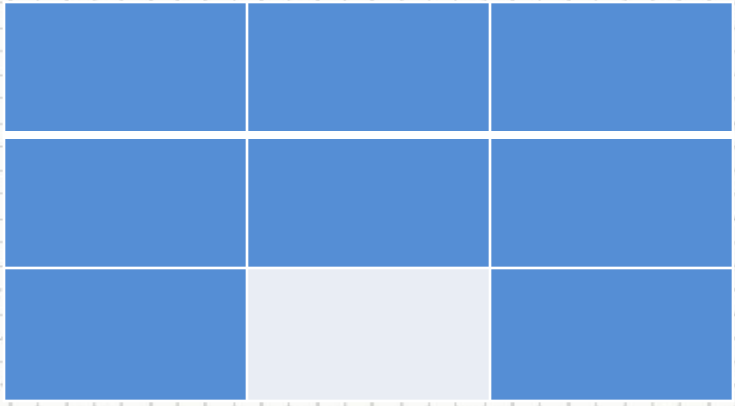

$$\frac{1}{9} < \frac{8}{9}$$

Общий вид

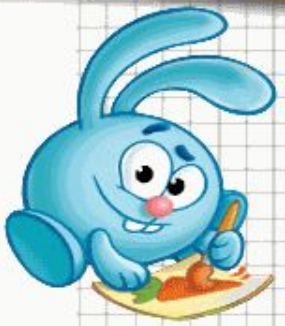

Если $a>b$, то $\frac{a}{c} > \frac{b}{c}$

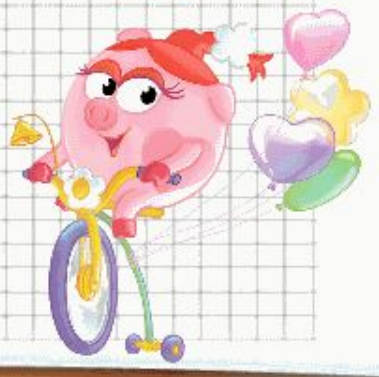

Сравните дроби

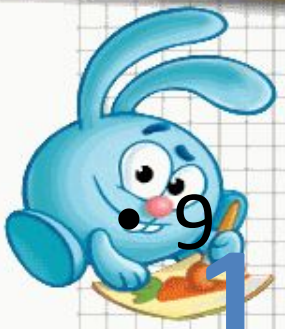

• 9

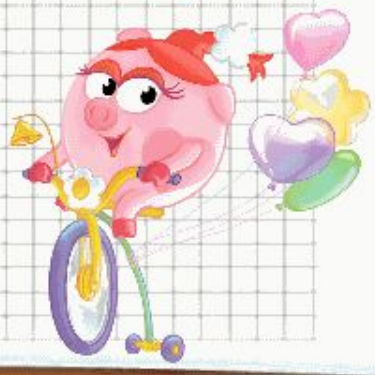

$$\frac{1}{5} \quad \frac{3}{5} \qquad \frac{8}{9} \quad \frac{6}{9} \qquad \frac{7}{12} \quad \frac{9}{12}$$

№ 421

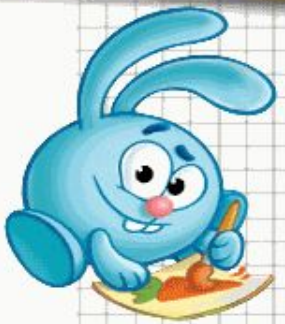

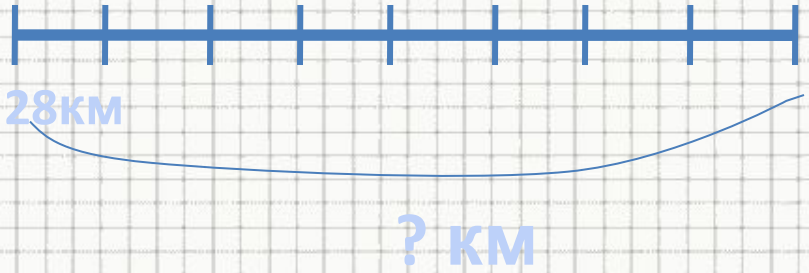

8 ДНЕЙ

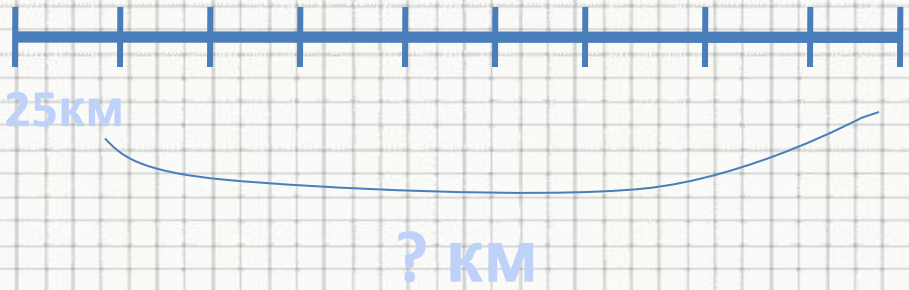

9 ДНЕЙ

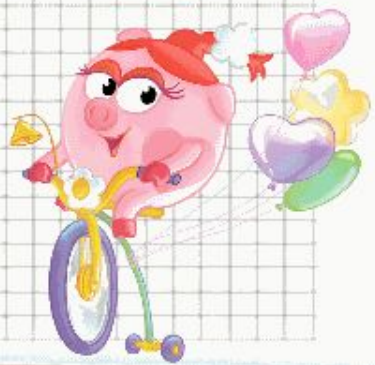

Что нового вы узнали?