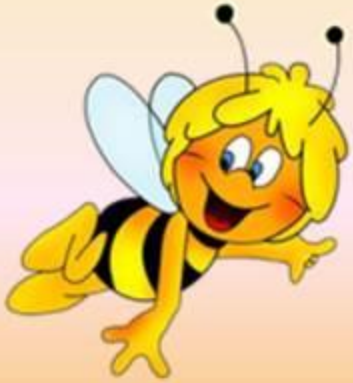

# Тренажёр «Пчёлка на полянке»

Математика

2 класс

**Автор-Костенко Наталья Владимировна, учитель начальных классов Б-Неклиновской СШ Ростовской области**

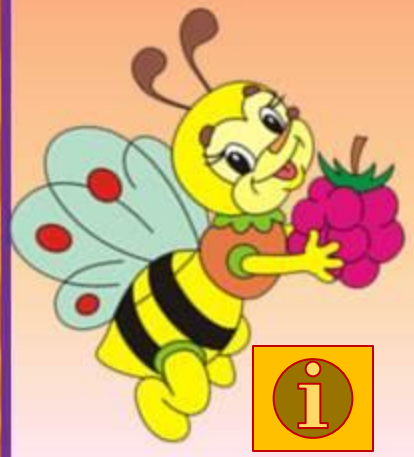

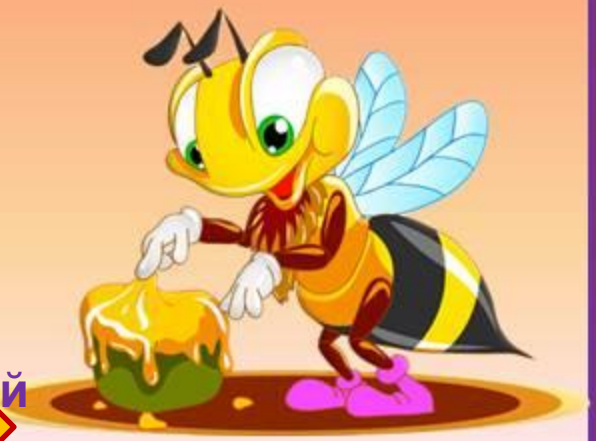

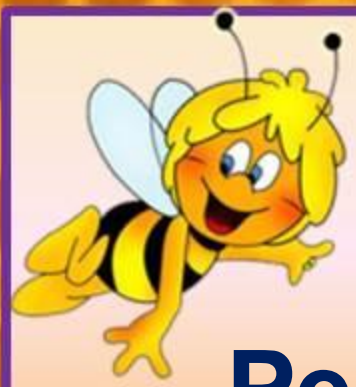

# Ребята!

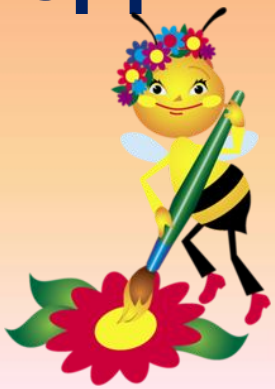

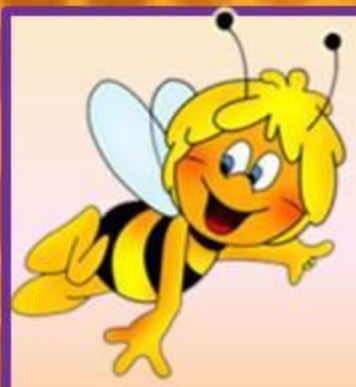

Решите пример и выберите правильный ответ. Если ответите правильно, то узнаете на какой полянке побывала пчёлка. Переход на следующий слайд

100

30

60

70

10

50

20

40

0

90

80

110

100-20

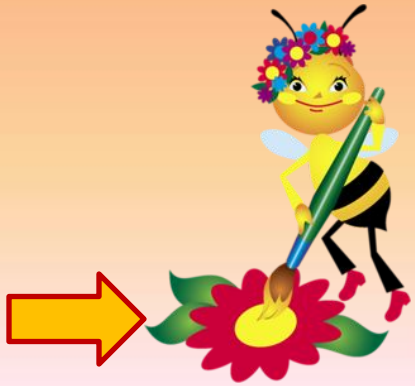

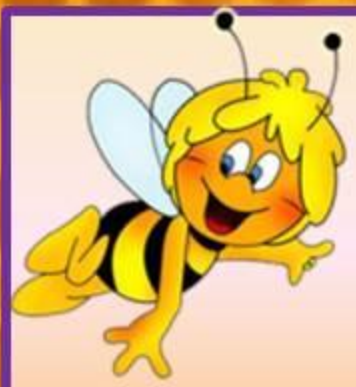

100

30

60

70

10

50

20

40

0

90

110

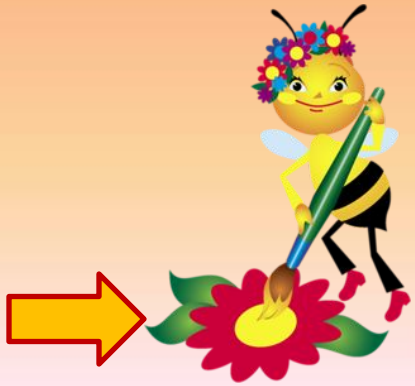

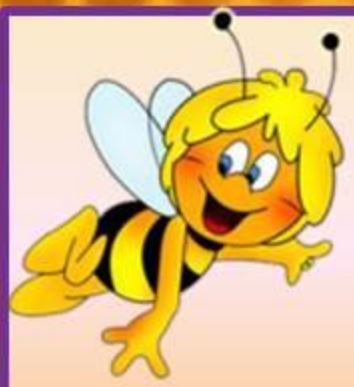

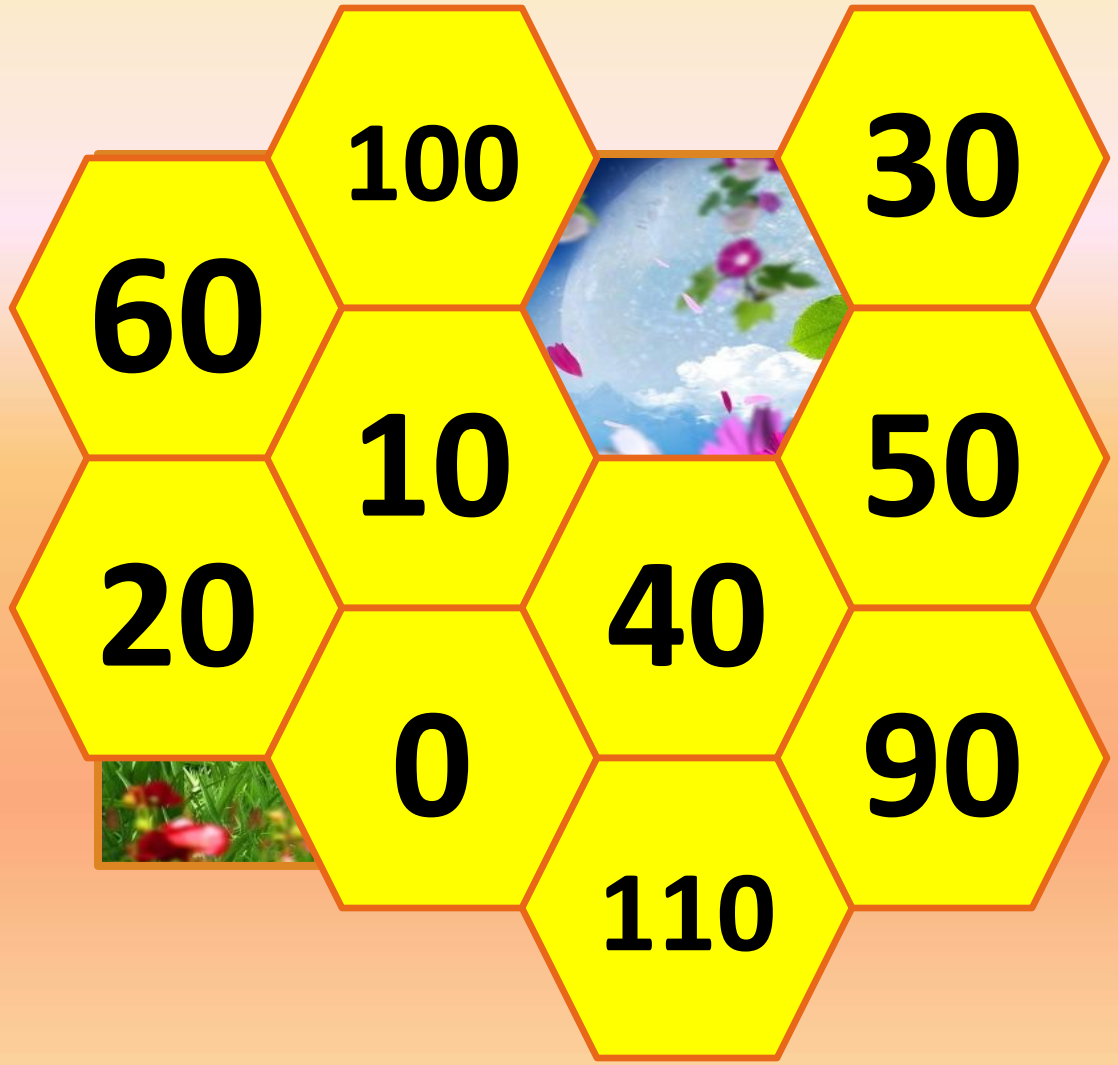

30+40

**100-40**

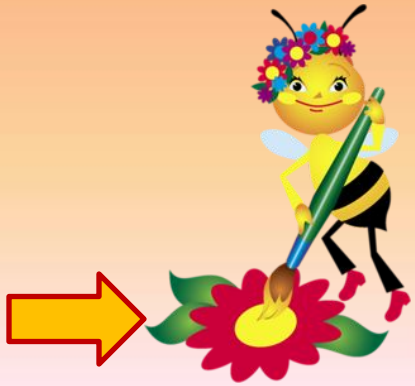

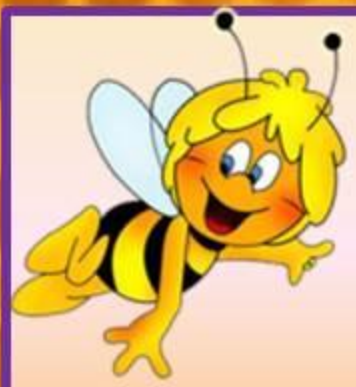

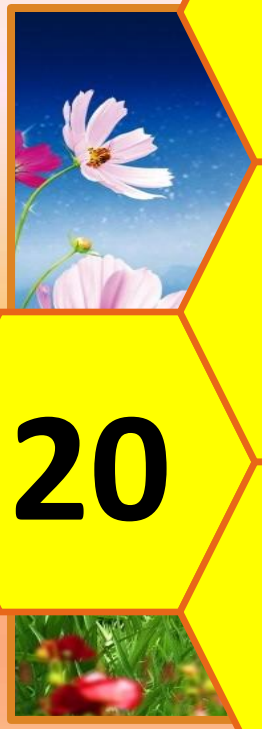

100

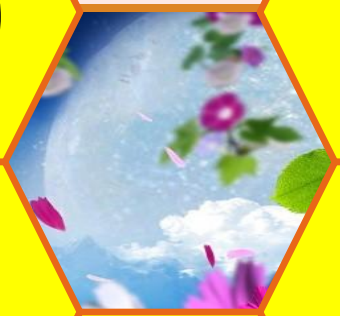

30

10

50

20

40

0

90

110

50-50

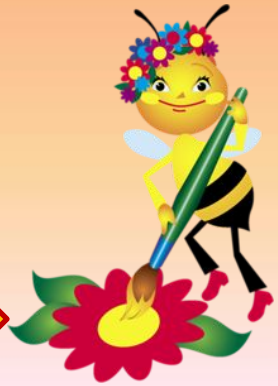

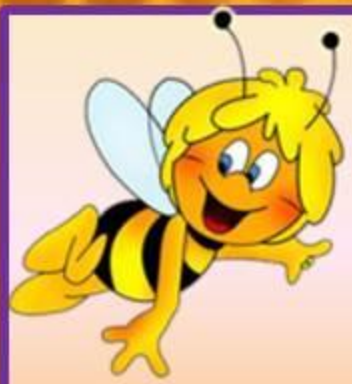

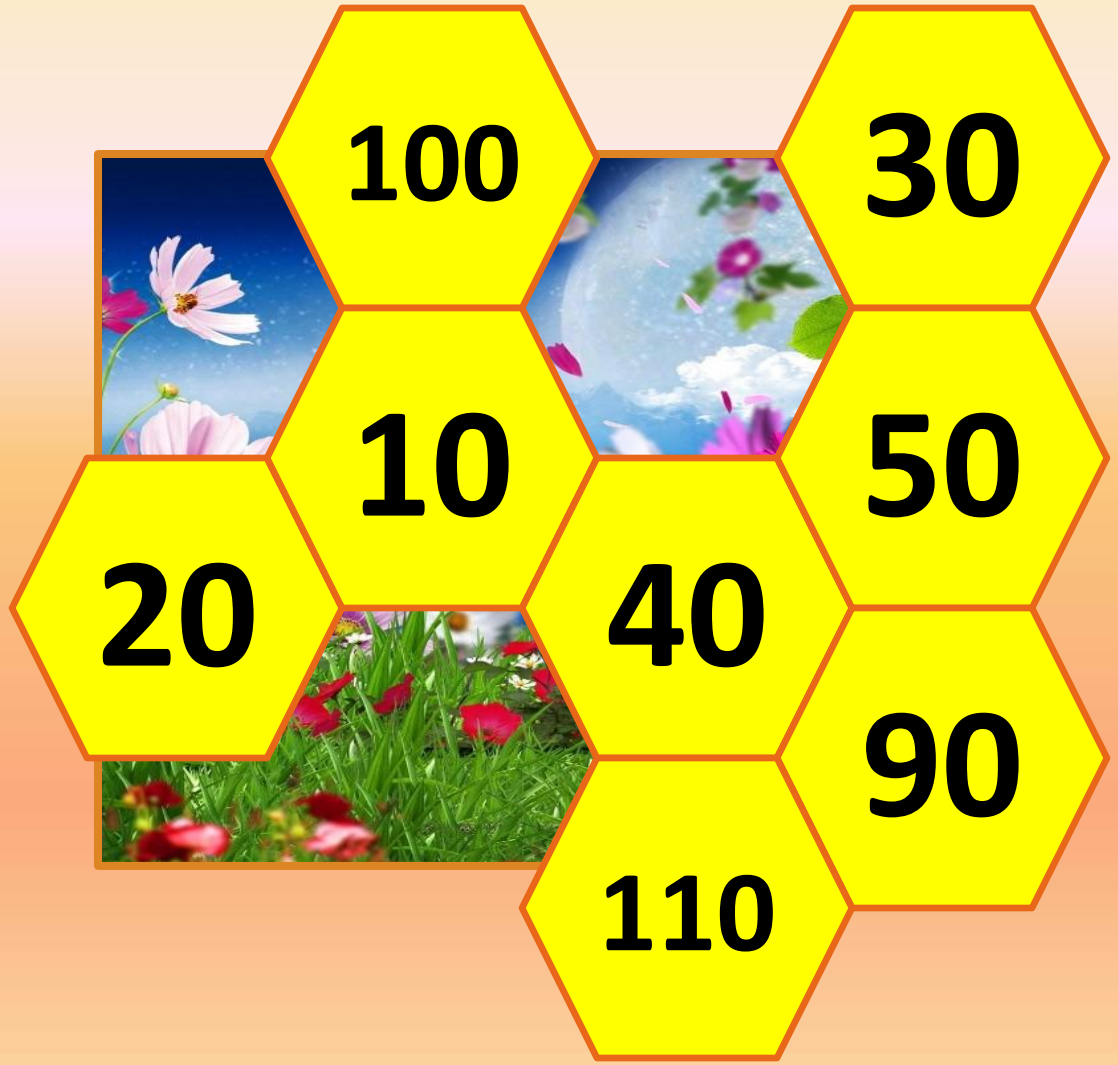


**80-50**

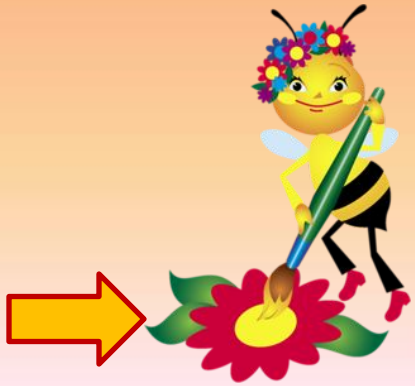

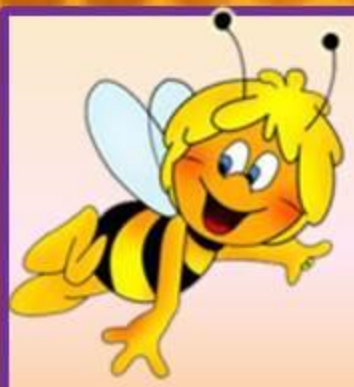

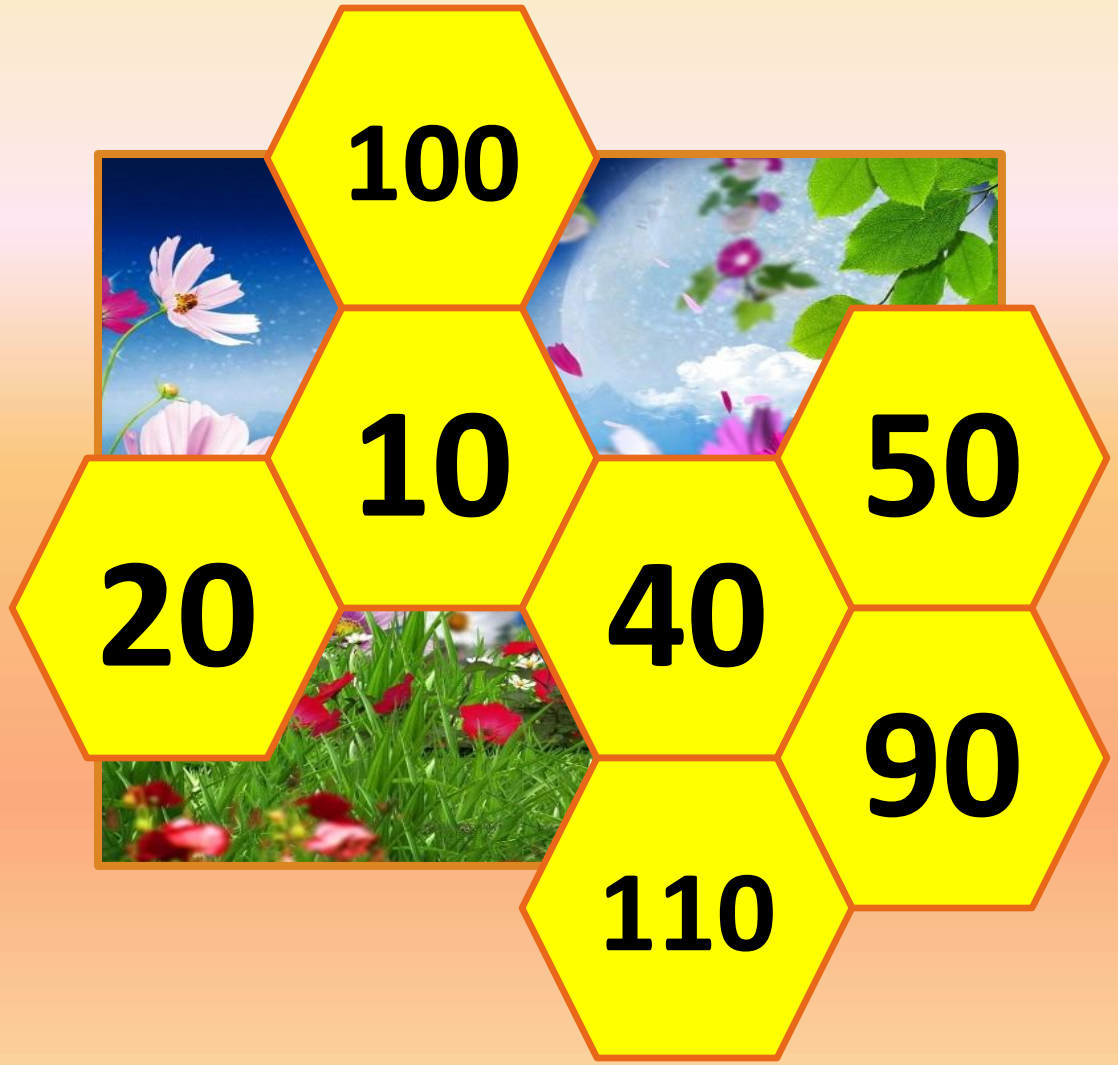


100+10

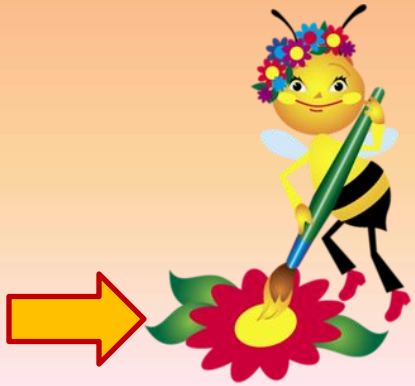

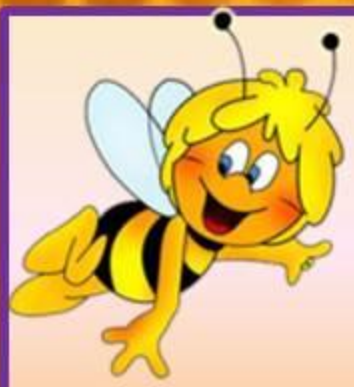

100

10

50

20

40

90

60-50

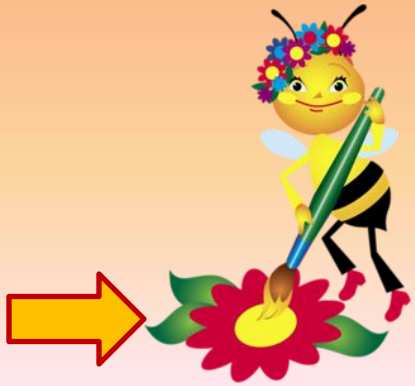

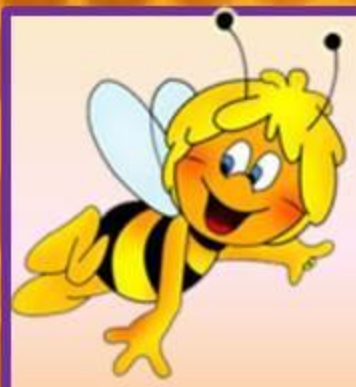

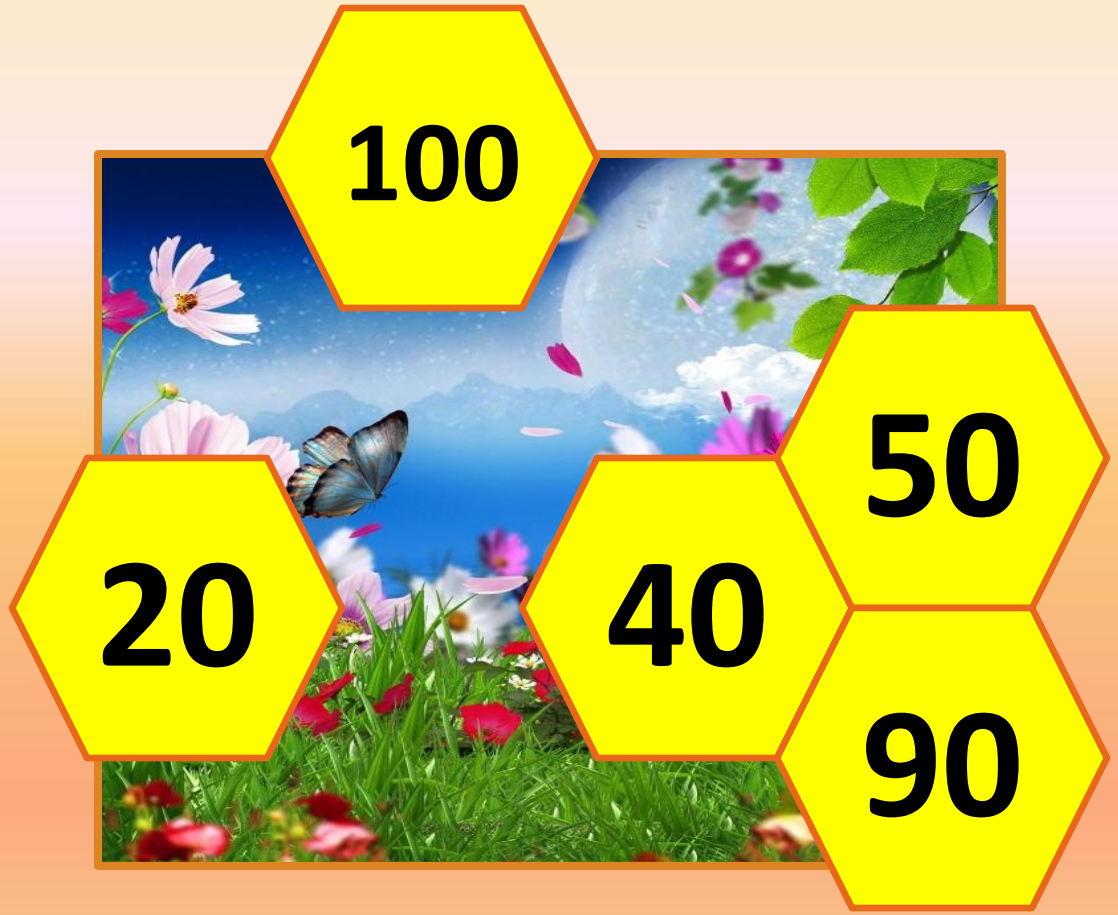


100-50

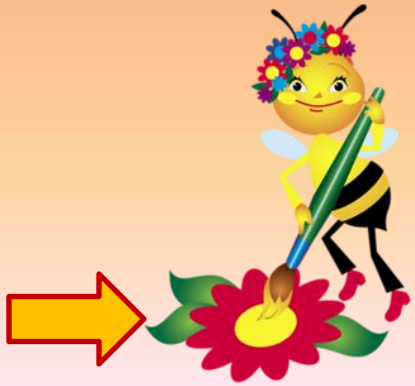

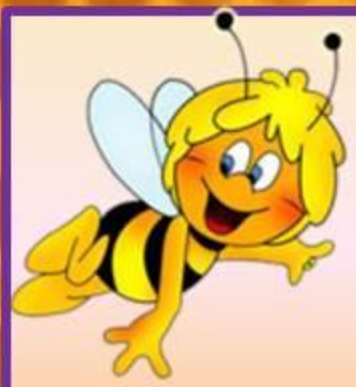

100

20

40

90

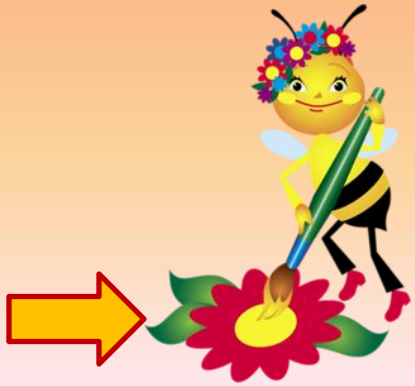

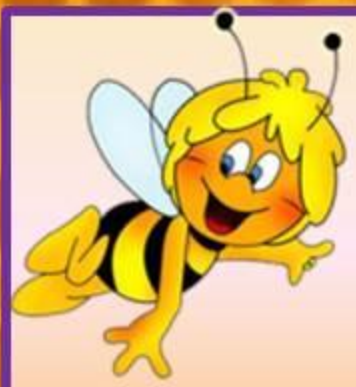

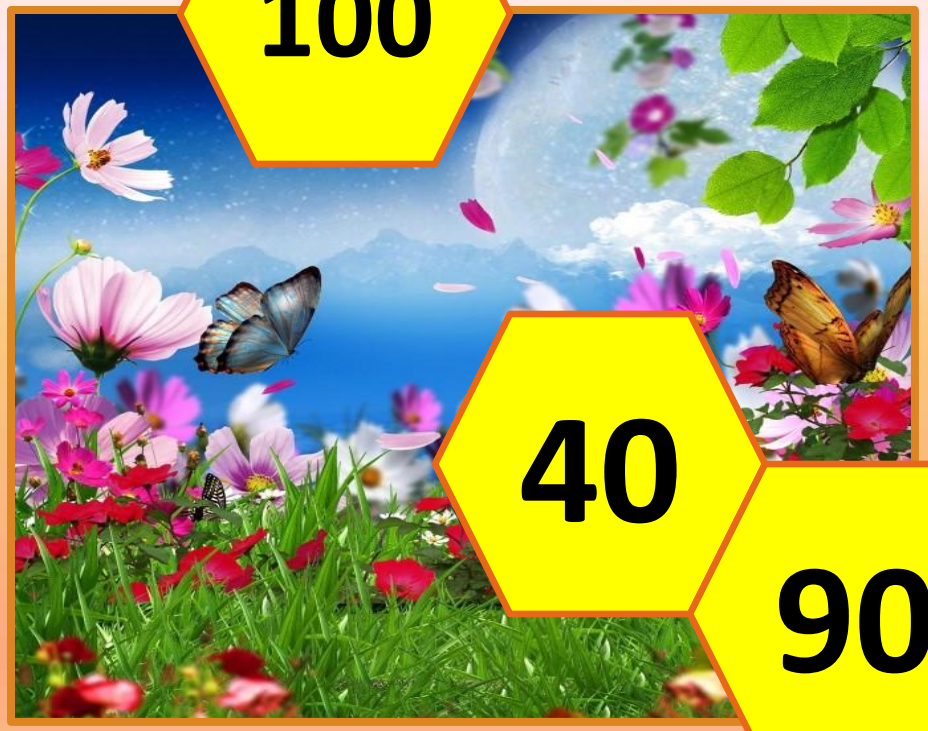

10+10

100

40

90

60+30

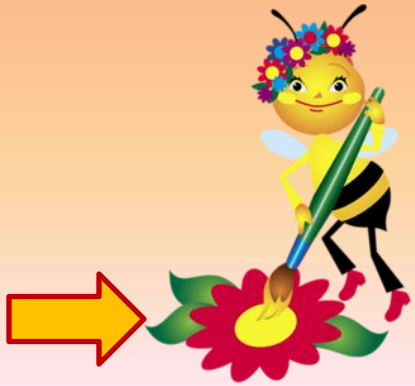

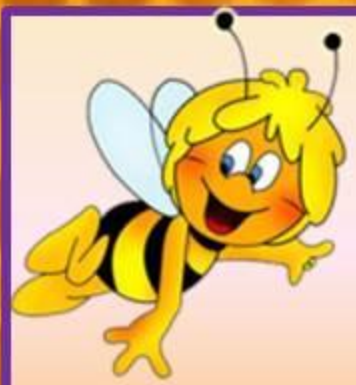

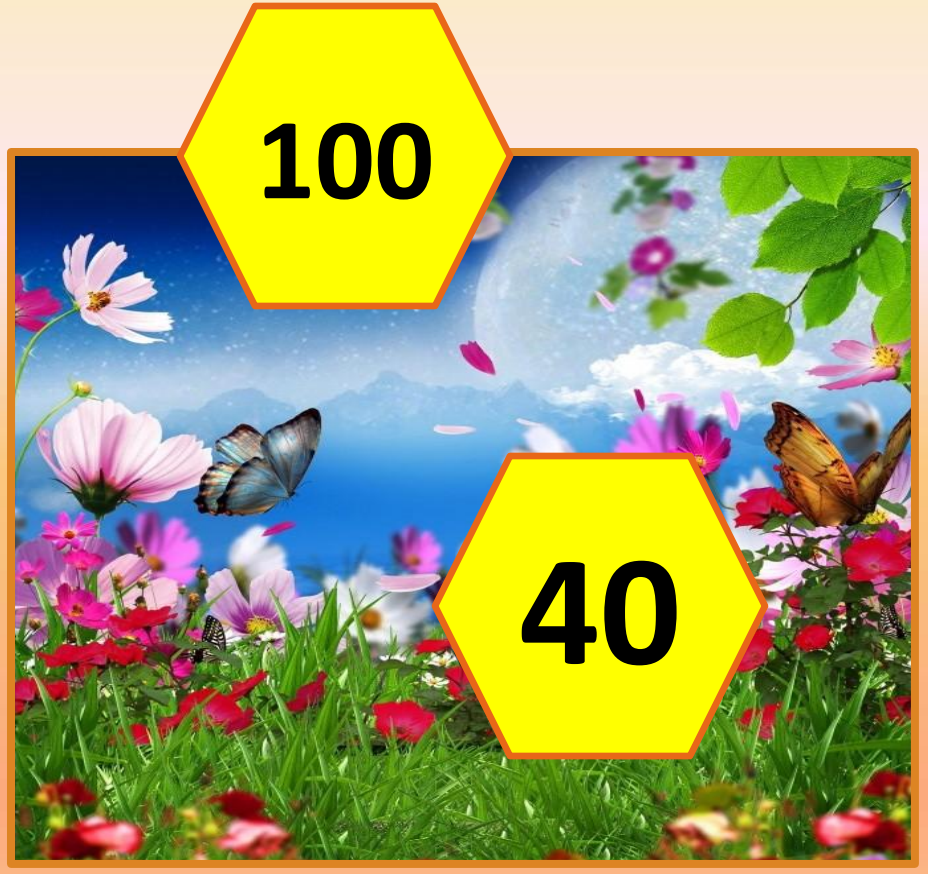


90+10

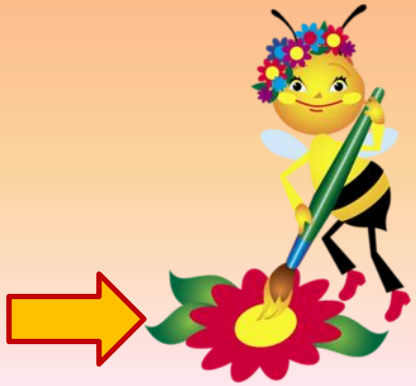

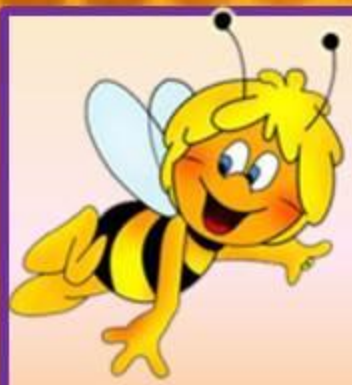

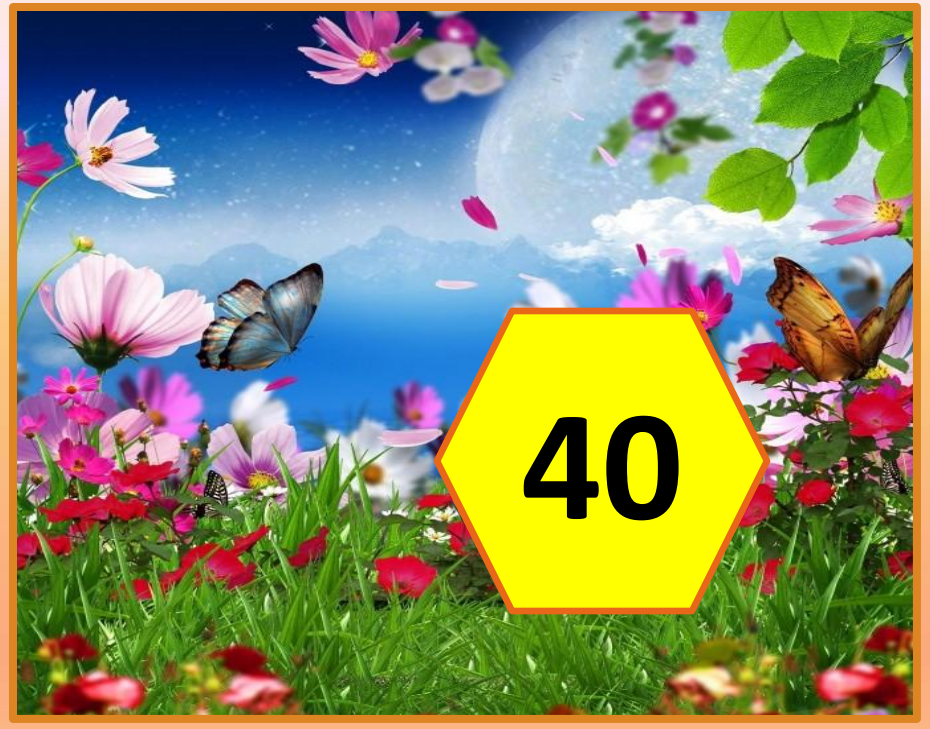


60-20

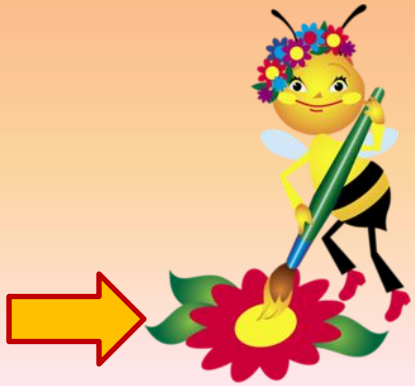

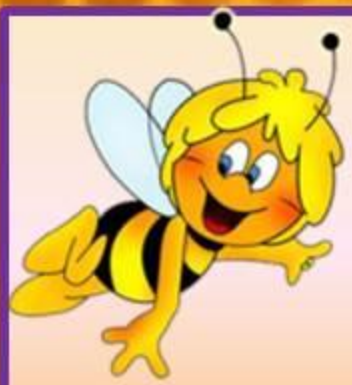

# Молодцы!

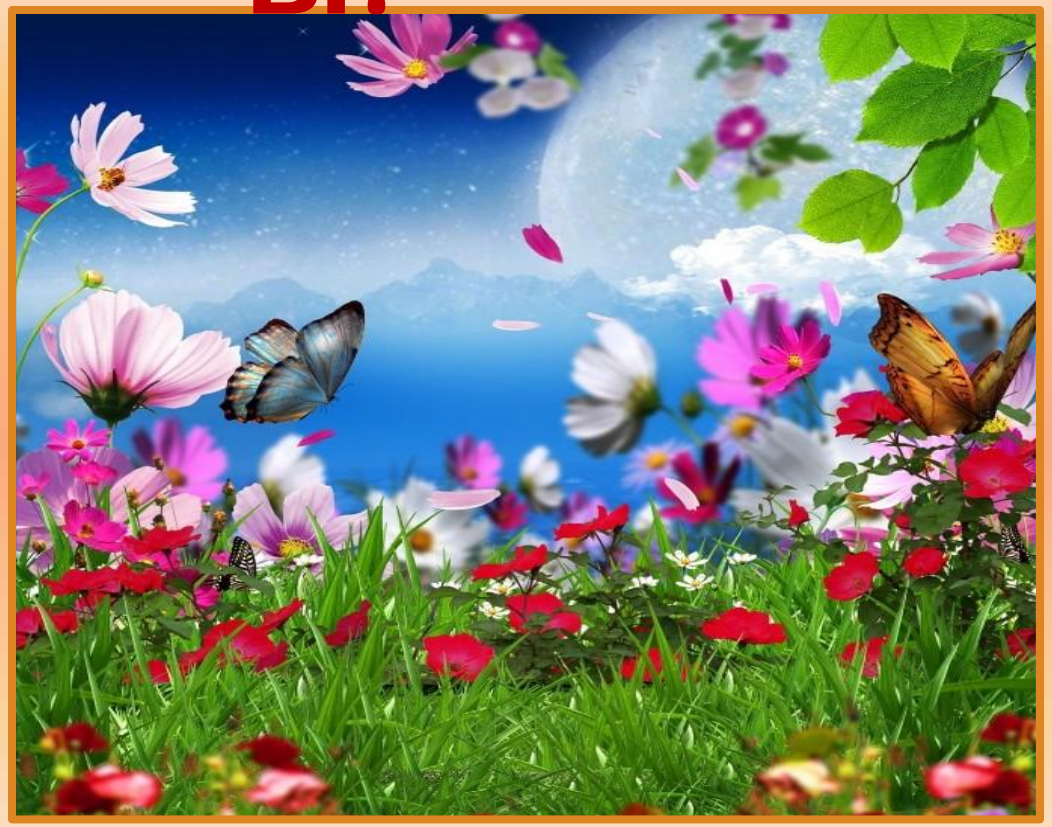

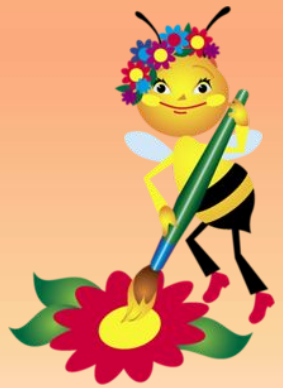

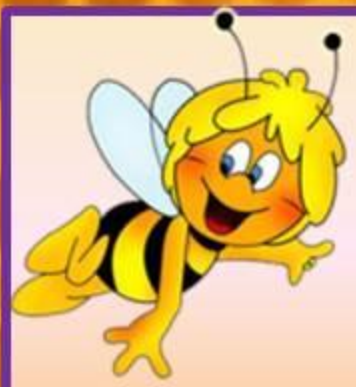

# Интернет-ресурсы:

пчёлка
пчёлка 2
фон
пчёлка с мёдом
пчёлка-художница
картинка"Цветочная полянка"