Урок 2.3 Числа от 1 до 100.

Урок математики во 2 классе.

Учитель: Гук С.Ю.

НАЗОВИ ИЗ ПАРЫ ЧИСЕЛ БОЛЬШЕЕ

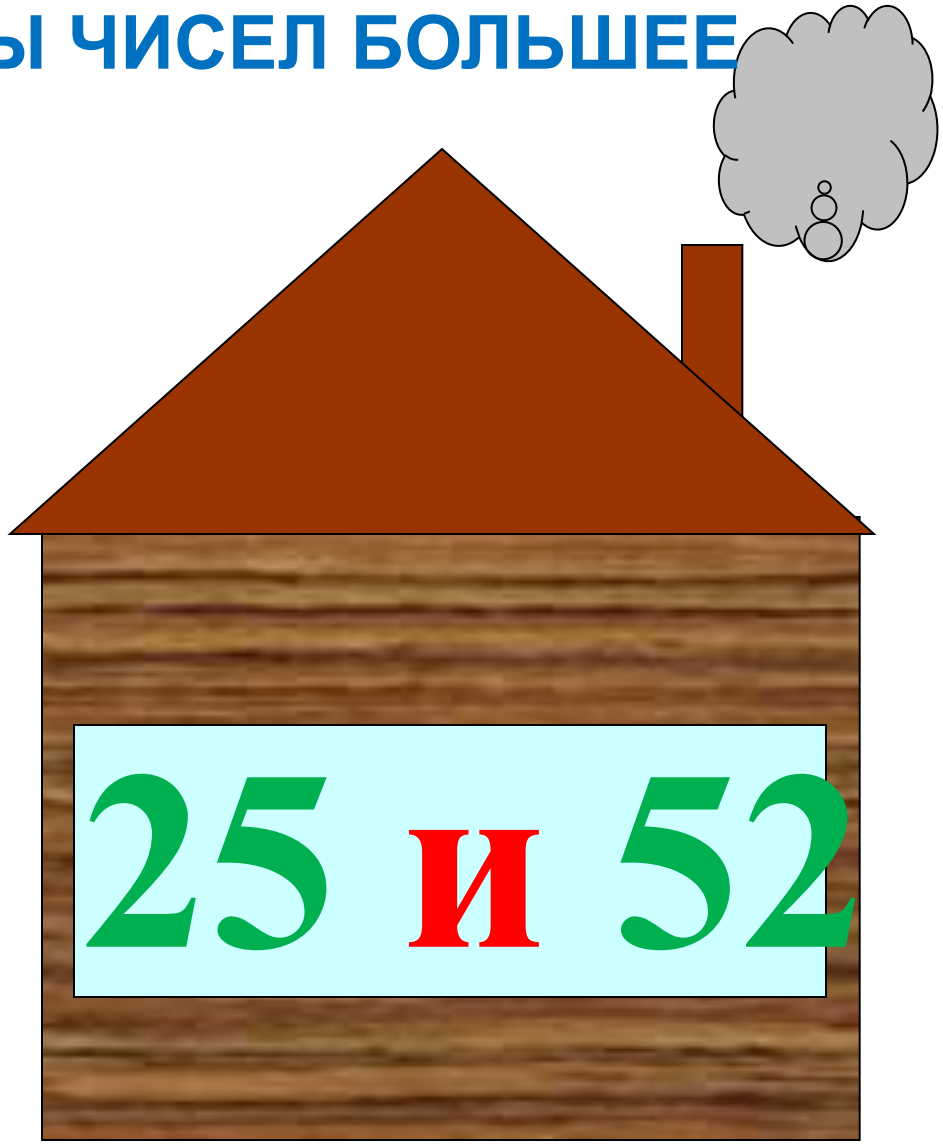

НАЗОВИ ИЗ ПАРЫ ЧИСЕЛ БОЛЬШЕЕ

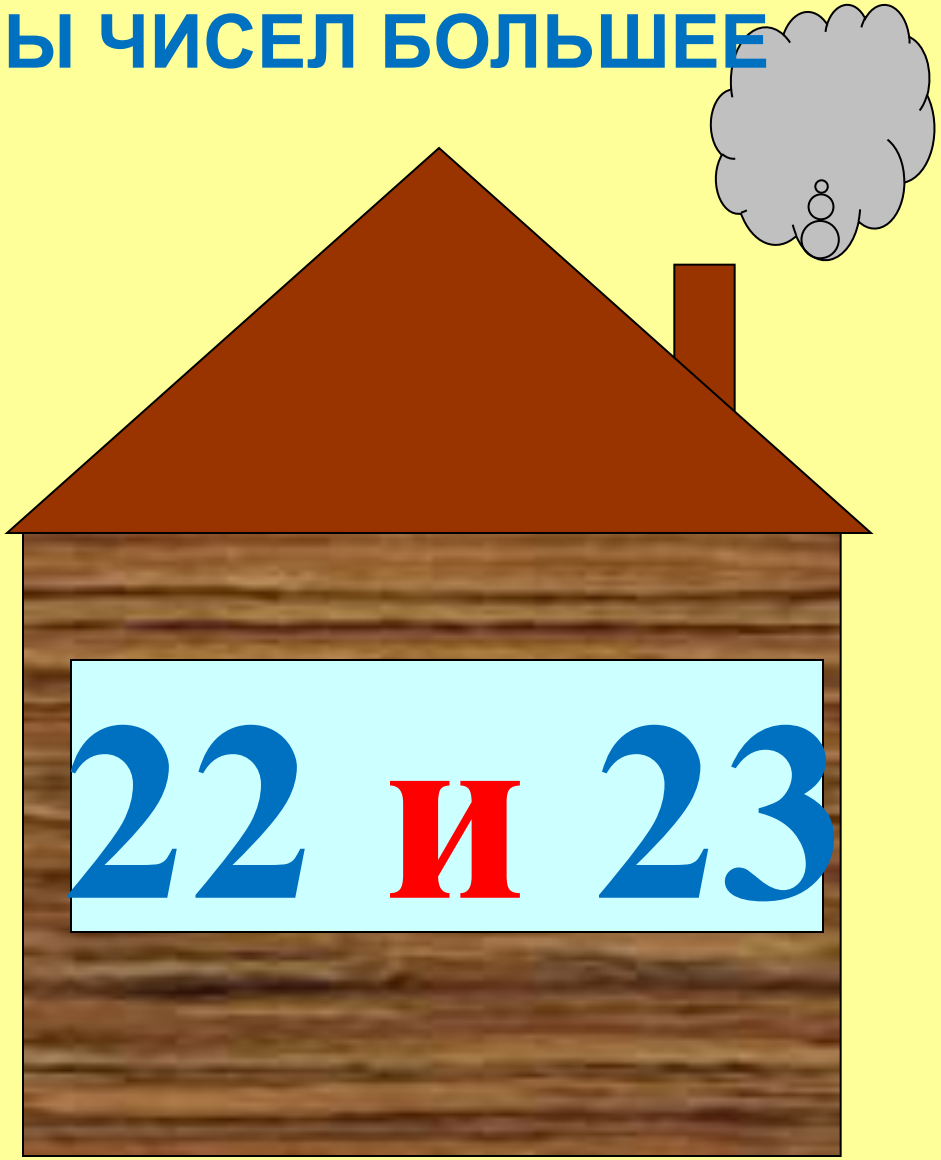

НАЗОВИ ИЗ ПАРЫ ЧИСЕЛ БОЛЬШЕЕ

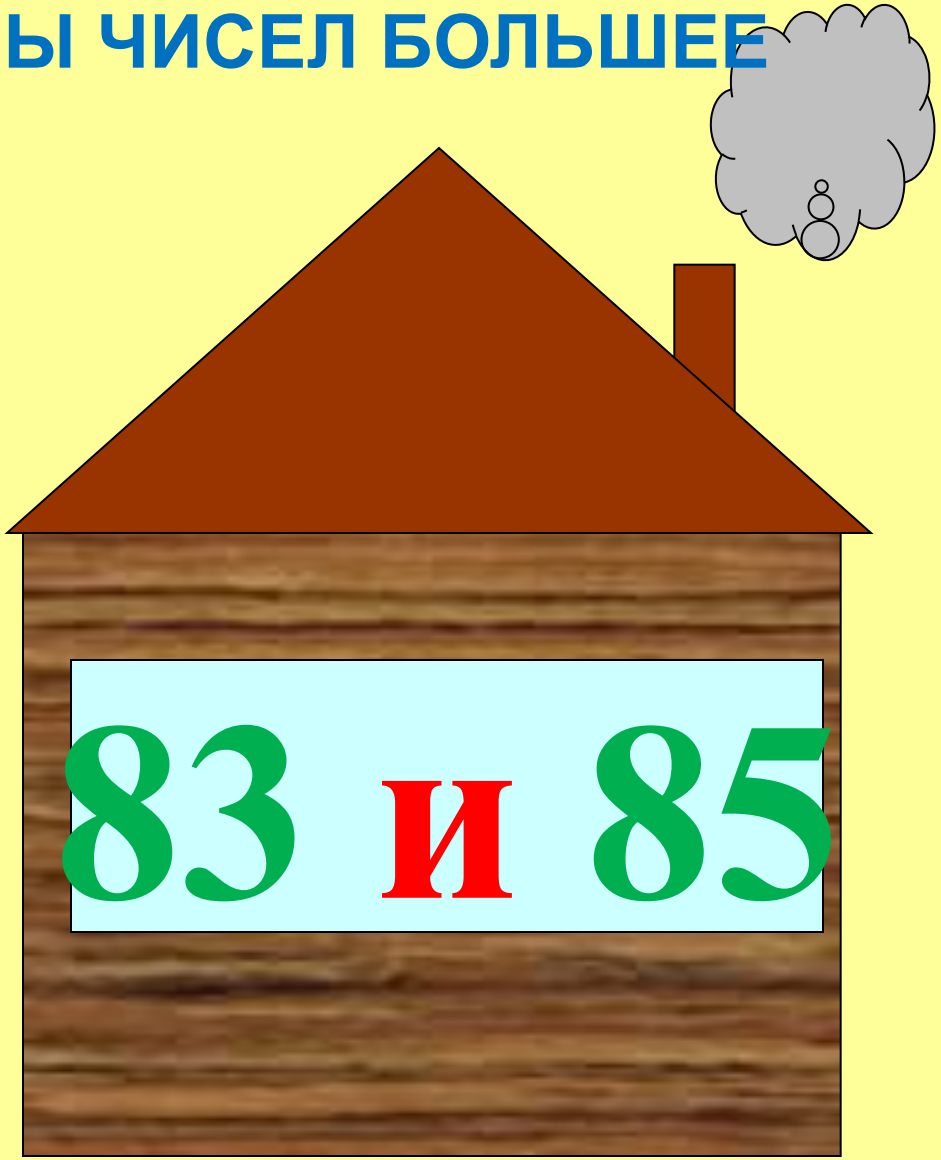

НАЗОВИ ИЗ ПАРЫ ЧИСЕЛ БОЛЬШЕЕ

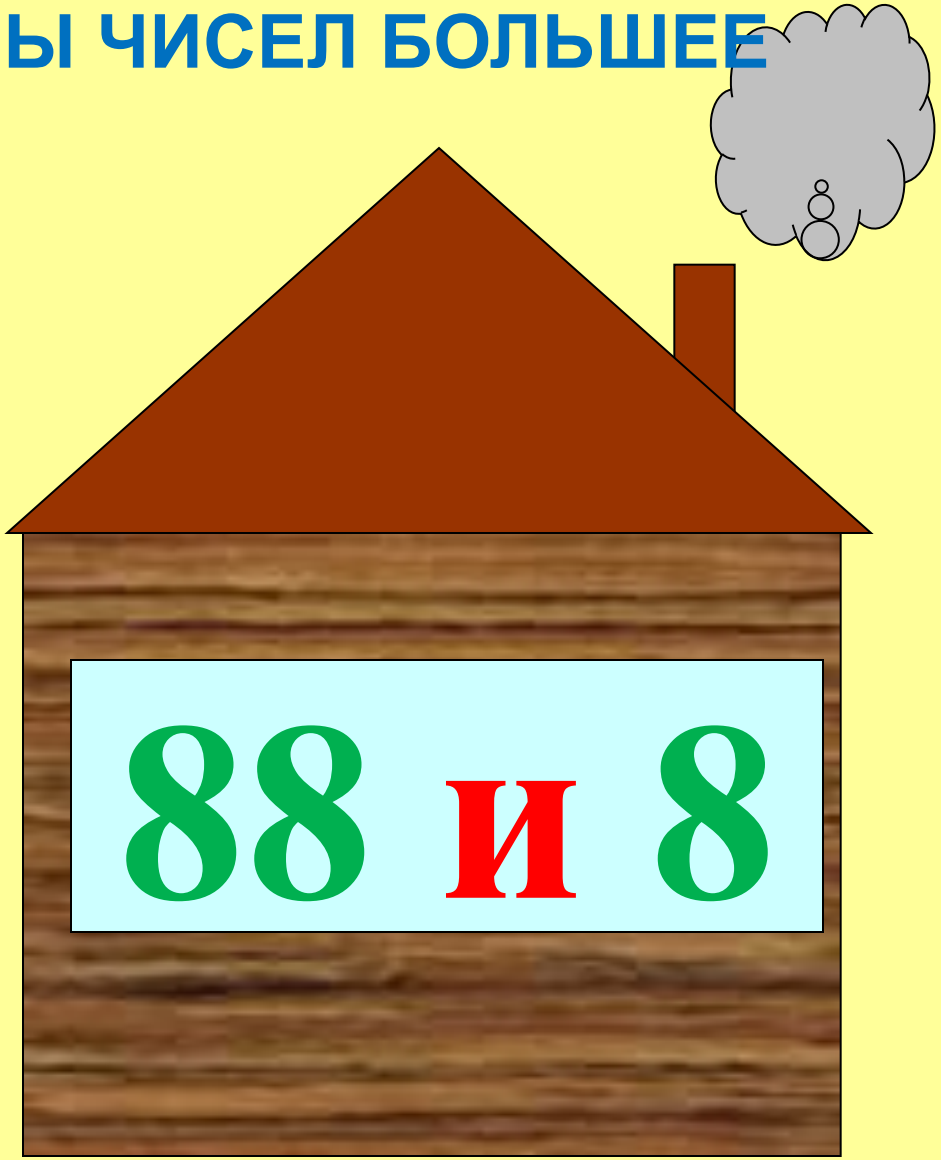

НАЗОВИ ИЗ ПАРЫ ЧИСЕЛ МЕНЬШЕЕ

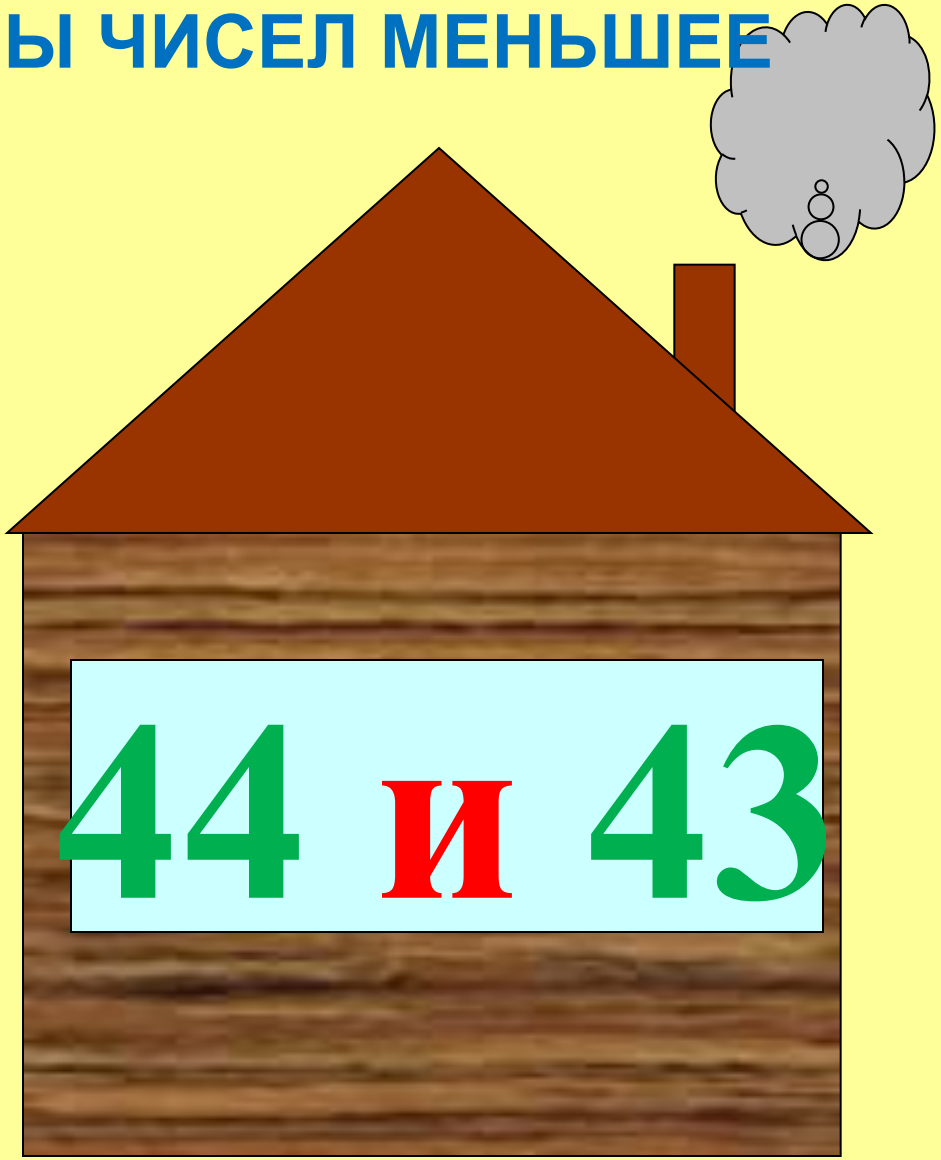

НАЗОВИ ИЗ ПАРЫ ЧИСЕЛ МЕНЬШЕЕ

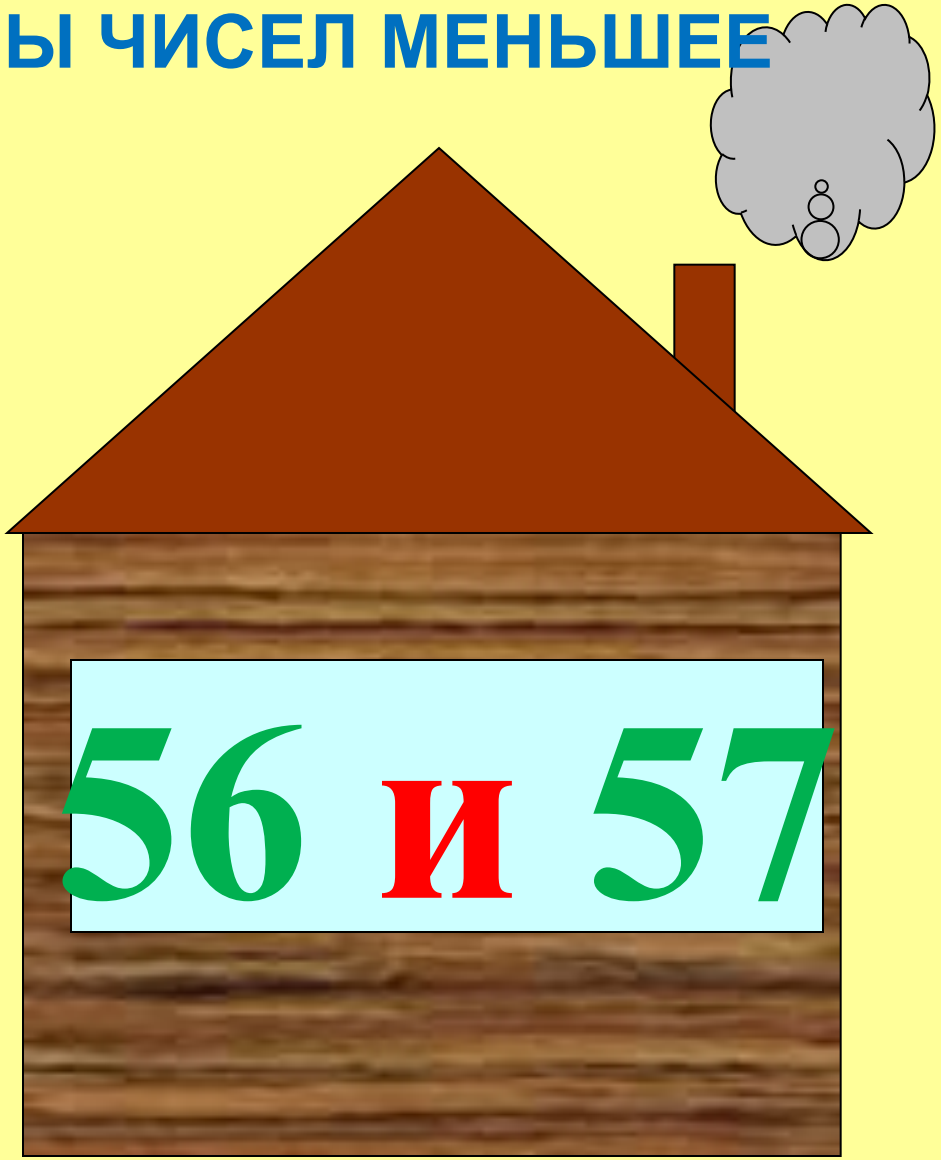

НАЗОВИ ИЗ ПАРЫ ЧИСЕЛ МЕНЬШЕЕ

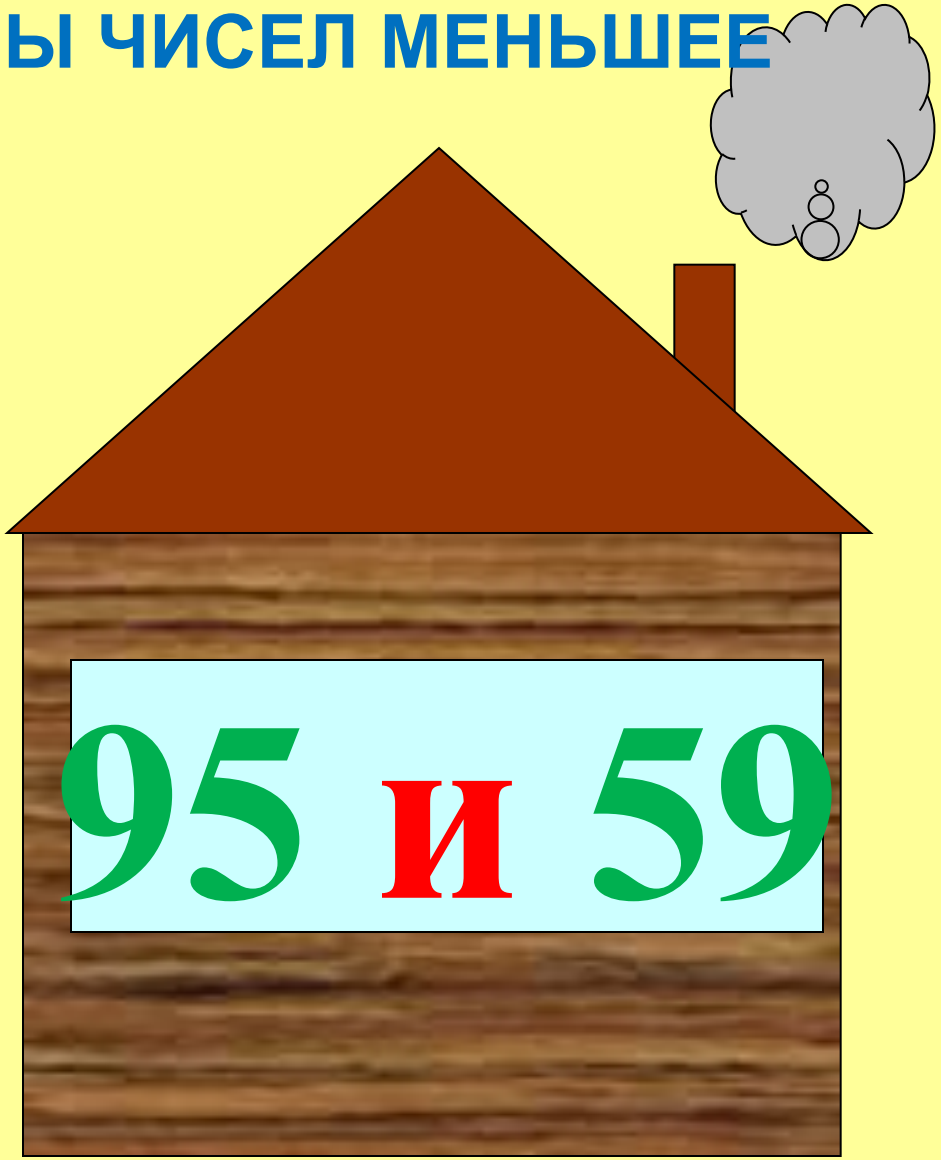

Запиши числа:

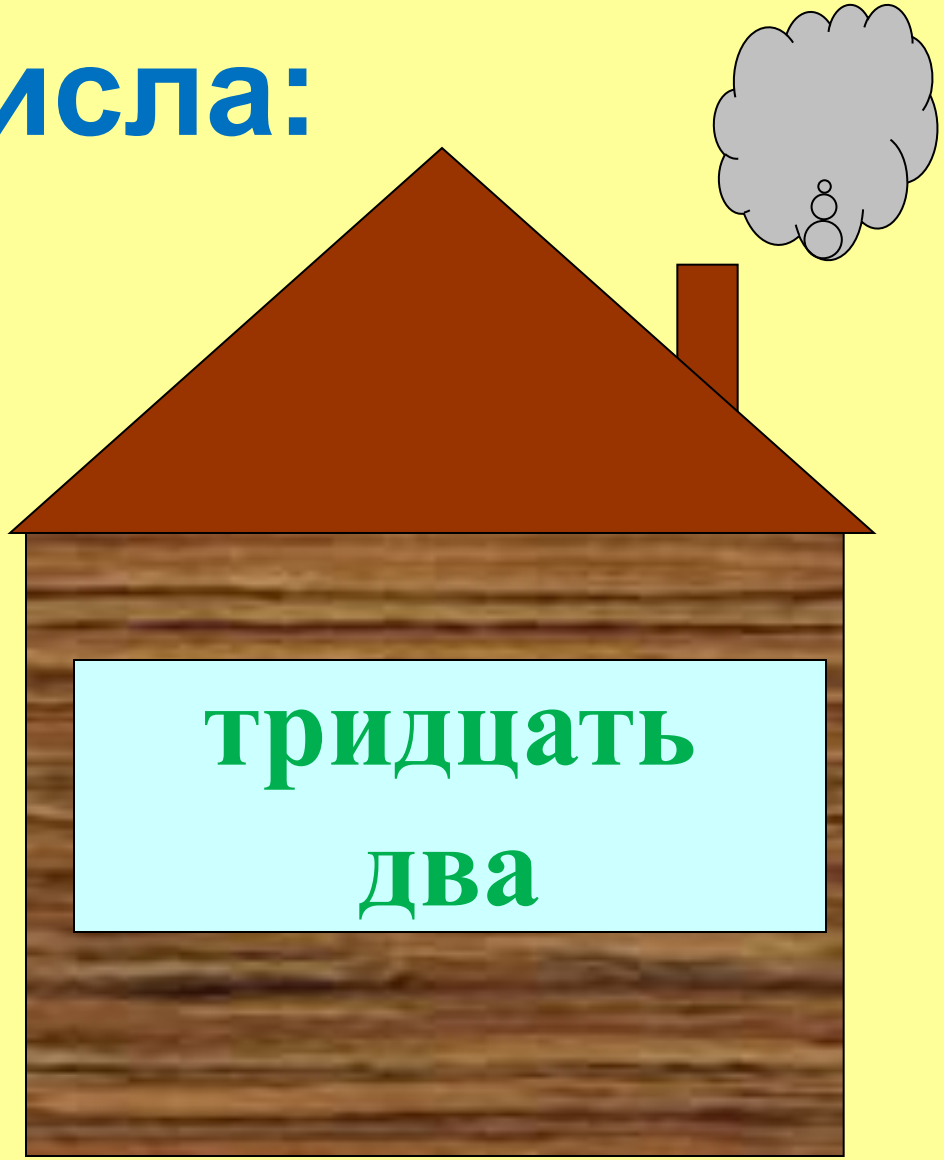

Запиши числа:

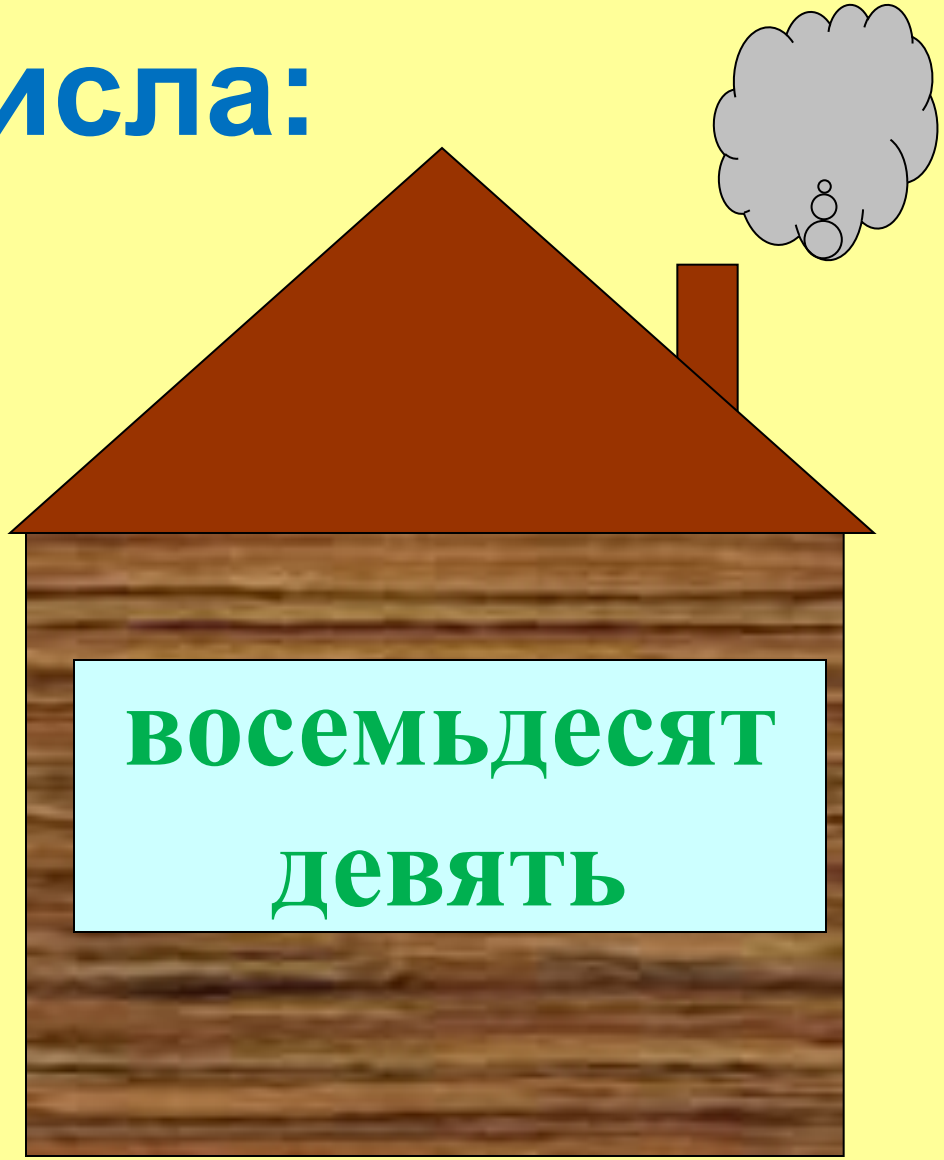

Запиши числа:

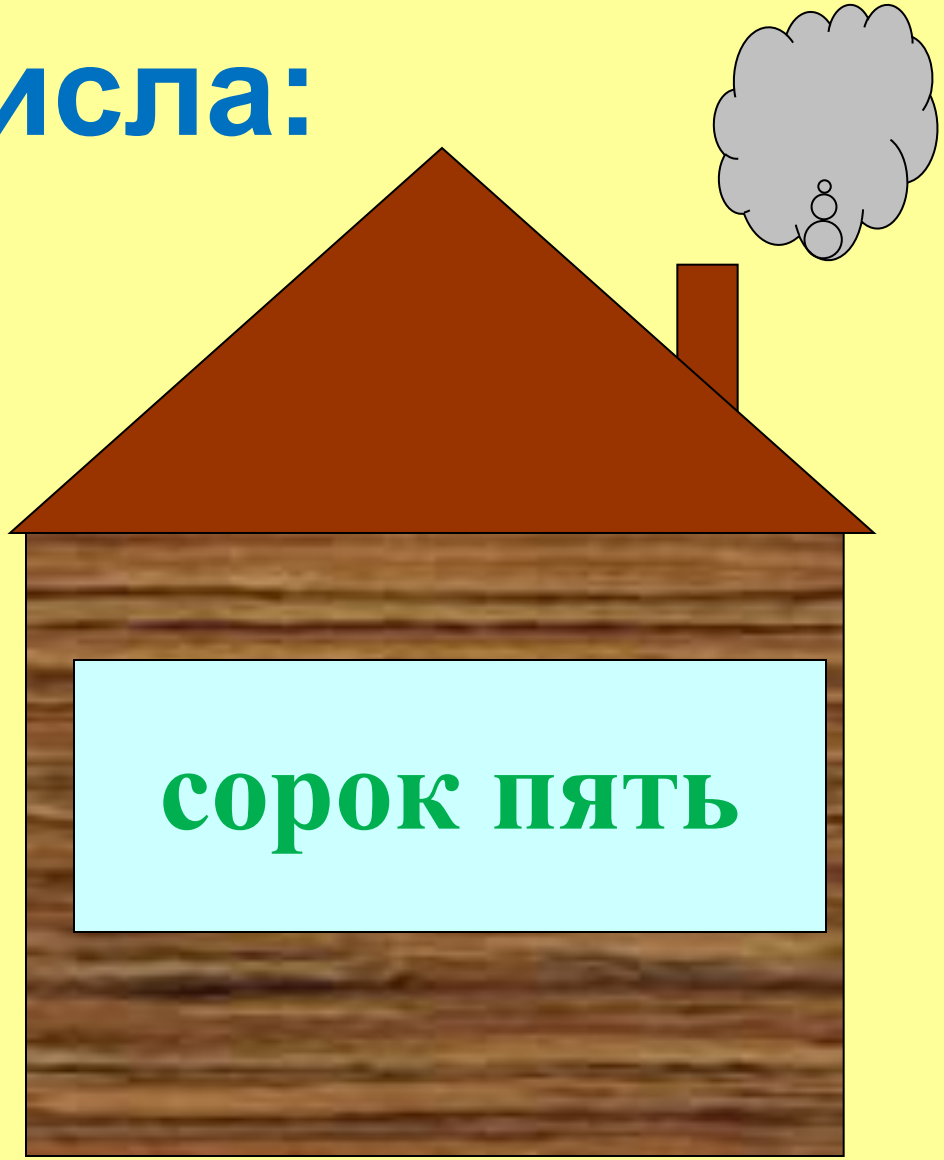

Запиши числа:

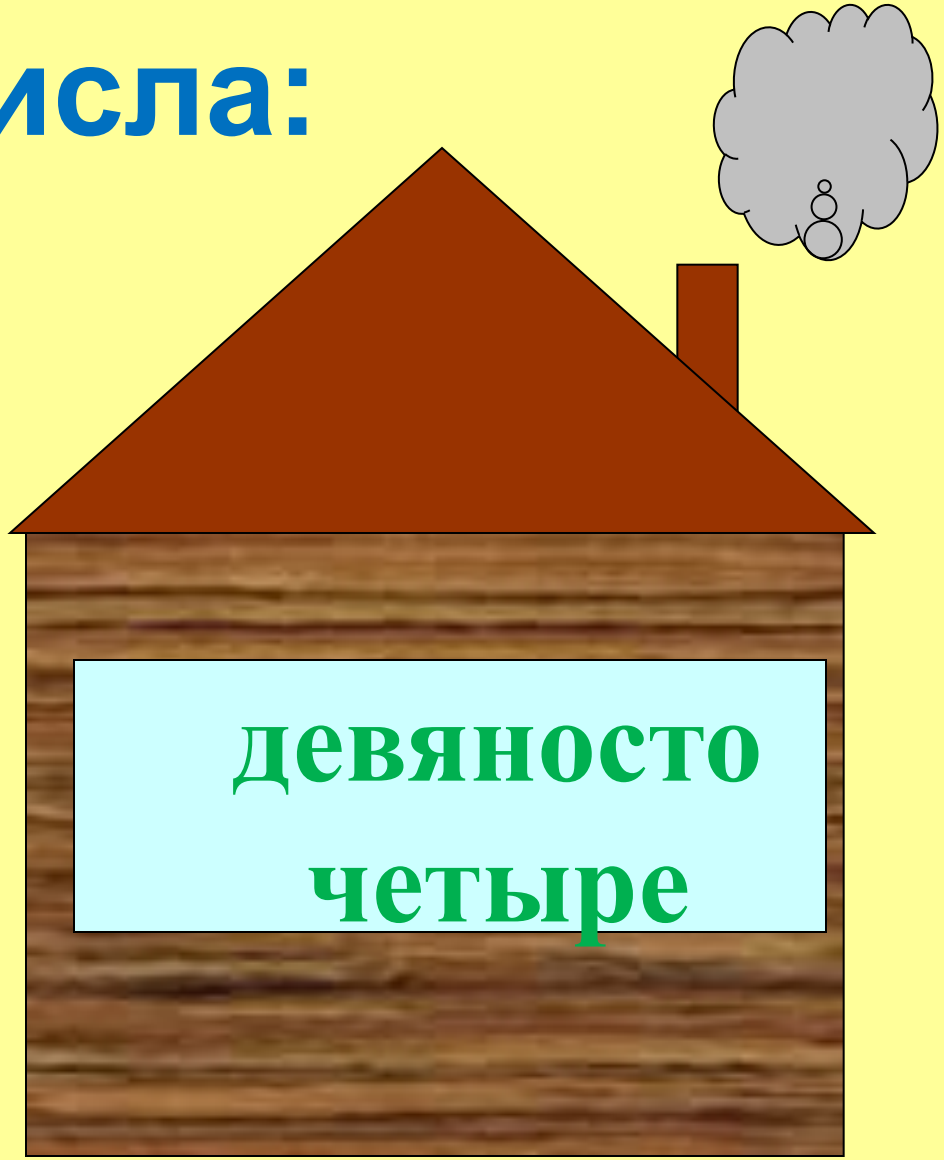

Поменяй цифры в записи чисел местами

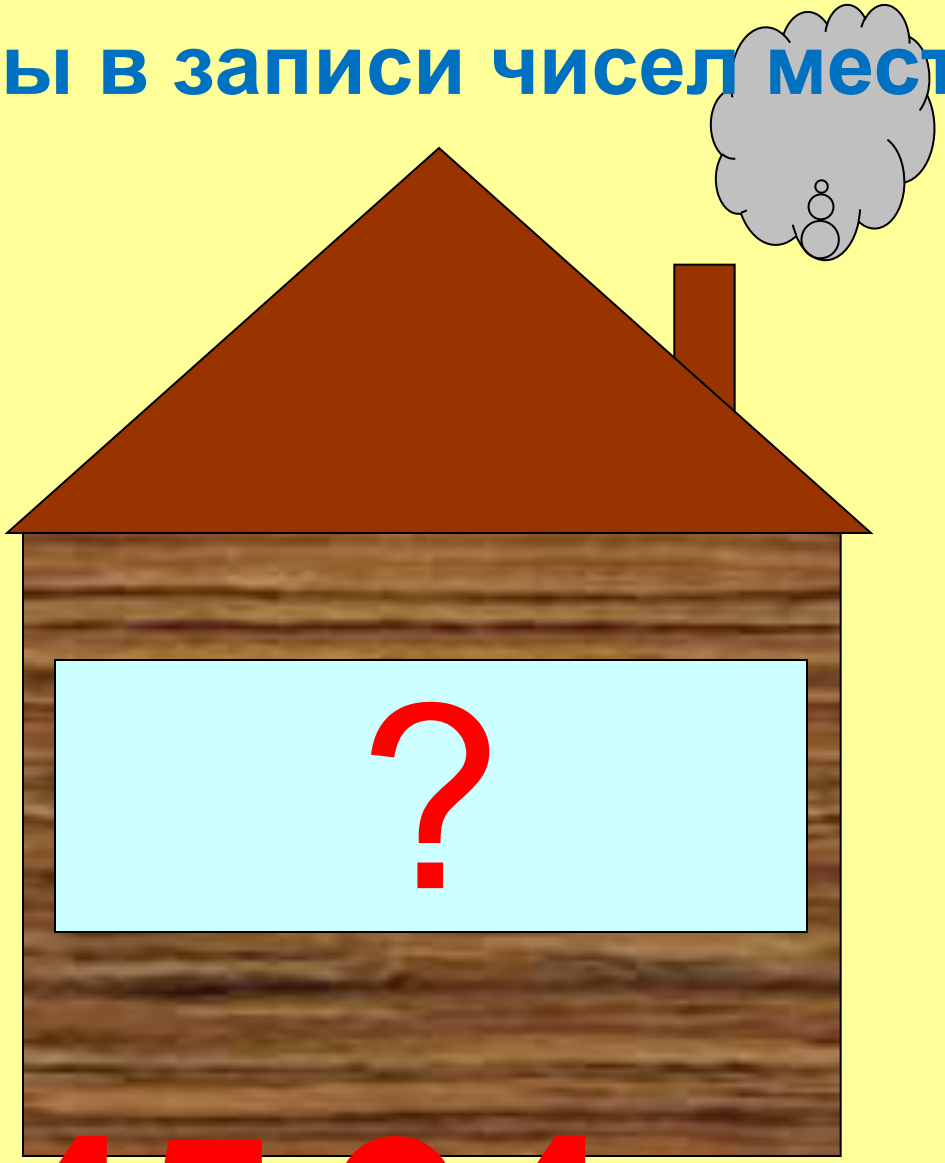

32 89 45 94

Прочитай полученные числа

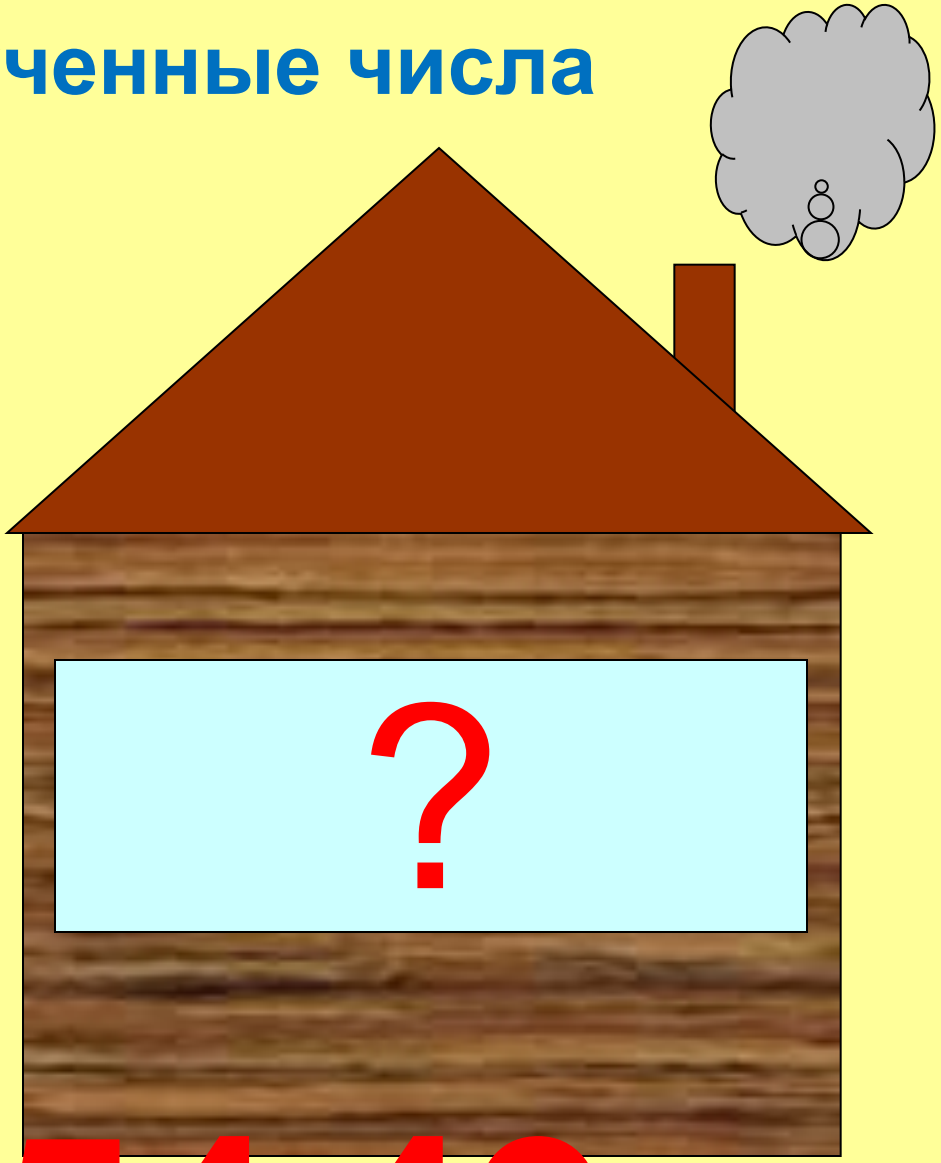

23 98 54 49

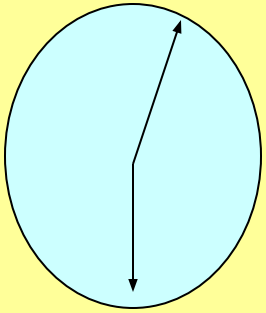

Числа

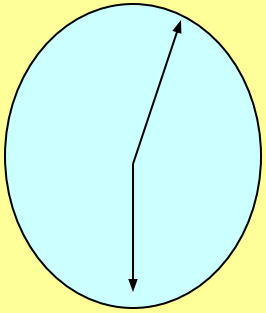

от 1 до 100

Запиши и прочитай числа, в которых:

Запиши и прочитай числа, в которых:

6 д.;

2д. 3ед.;

Запиши и прочитай числа, в которых:

9 д.9ед.;

10 д.

Запиши и прочитай числа, в которых:

9 ед.;

1 д. 5 ед.

60,23,99,100, 9,

15

Запишите их в порядке убывания.

100, 99, 60, 23,

15, 9

2 Вычислите.

30 + 5 =	39 + 1 =	20 + 9 =
56 – 50 =	39 – 38 =	60 + 7 =
45 – 5 =	50 – 1 =	82 – 2 =

67 40 80 6 35 29 40 1 49

Разбей числа на разрядные слагаемые.

12	=	10	+	2	89	=	80	+	9
27	=	20	+	7	71	=	70	+	1
68	=	60	+	8	55	=	50	+	5
34	=	30	+	4	43	=	40	+	3

стр. 60

з. 6(б)

6 • Решите задачи.

б) В бочке было 24 литра воды. Сколько литров воды осталось в бочке после того, как 10 литров воды израсходовали для полива клумбы и 10 л – для стирки?

24л целое

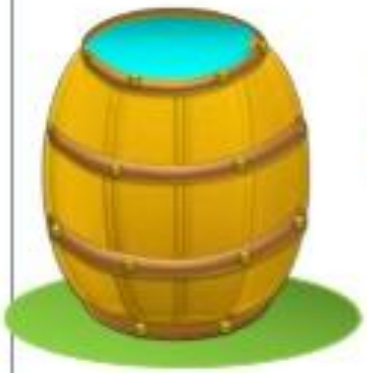

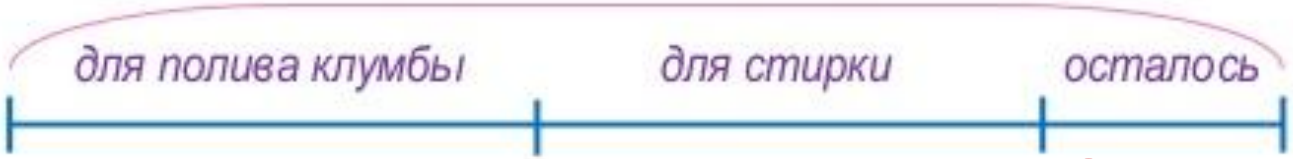

10л часть **10л** часть **?л** часть

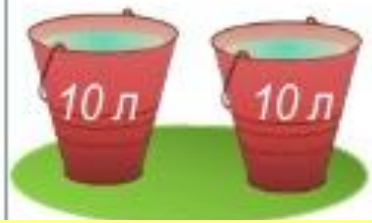

1 способ 24 л – 10 л – 10 л = 4 л

2 способ 24 л – (10 л + 10 л) = 4 л

Ответ: 4 л воды осталось в бочке.

стр. 61

з. 8

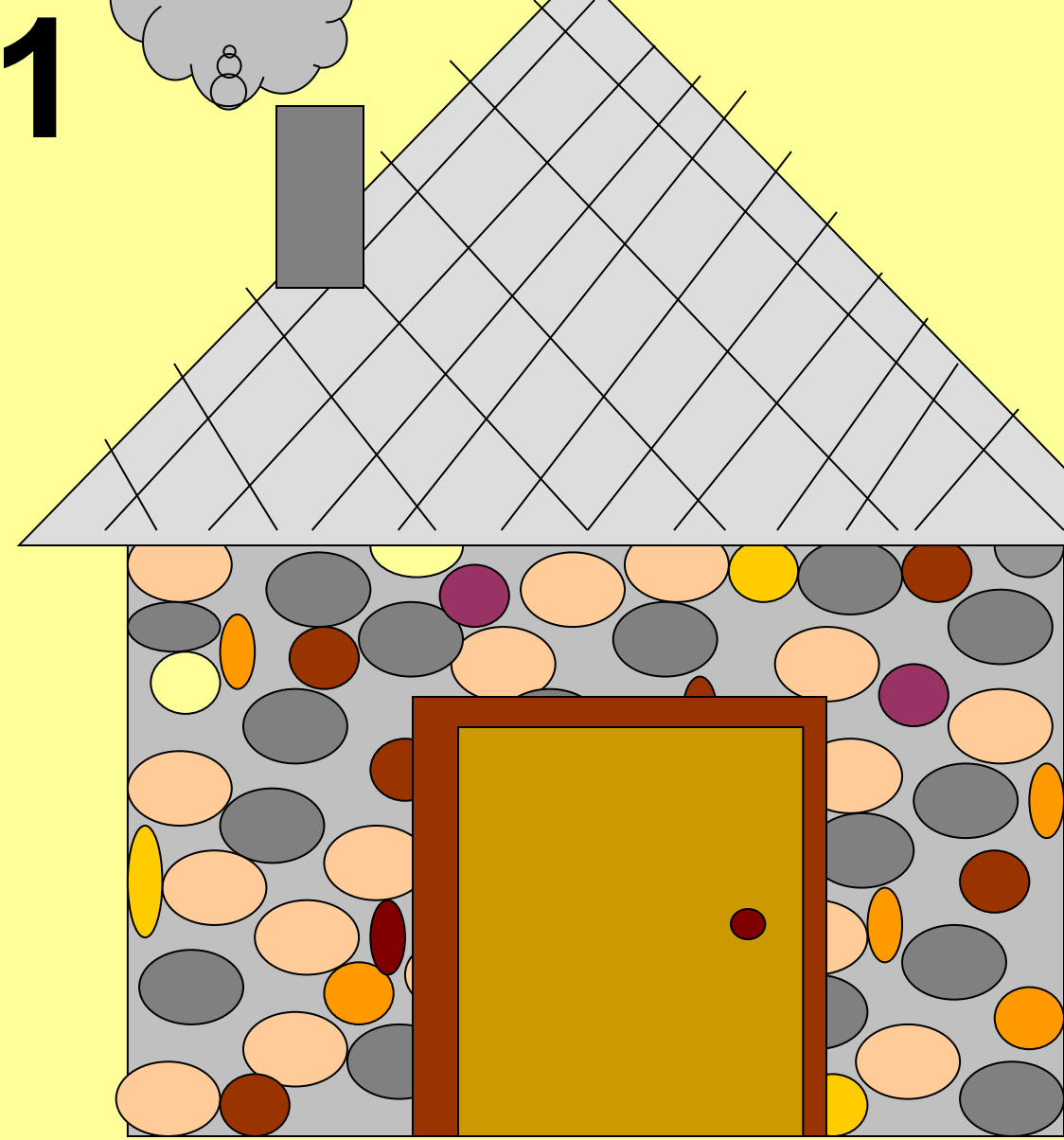

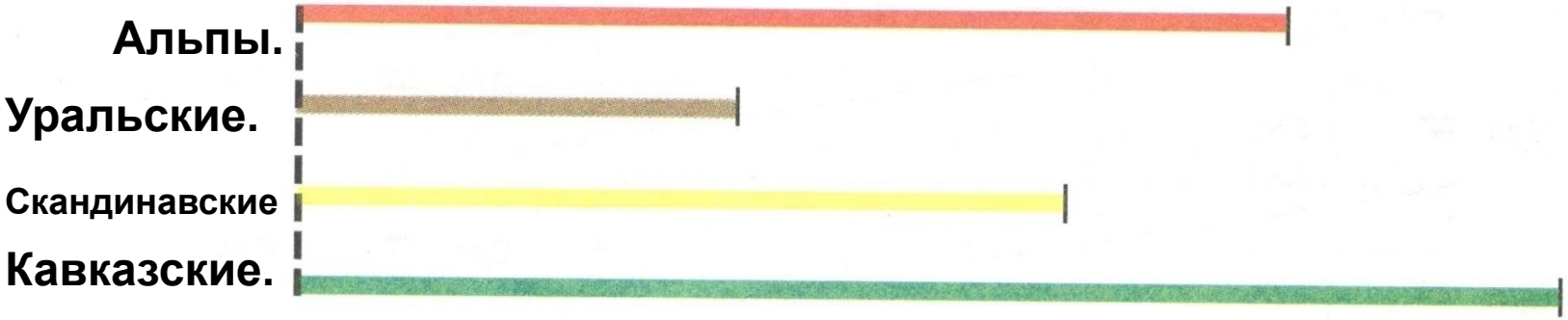

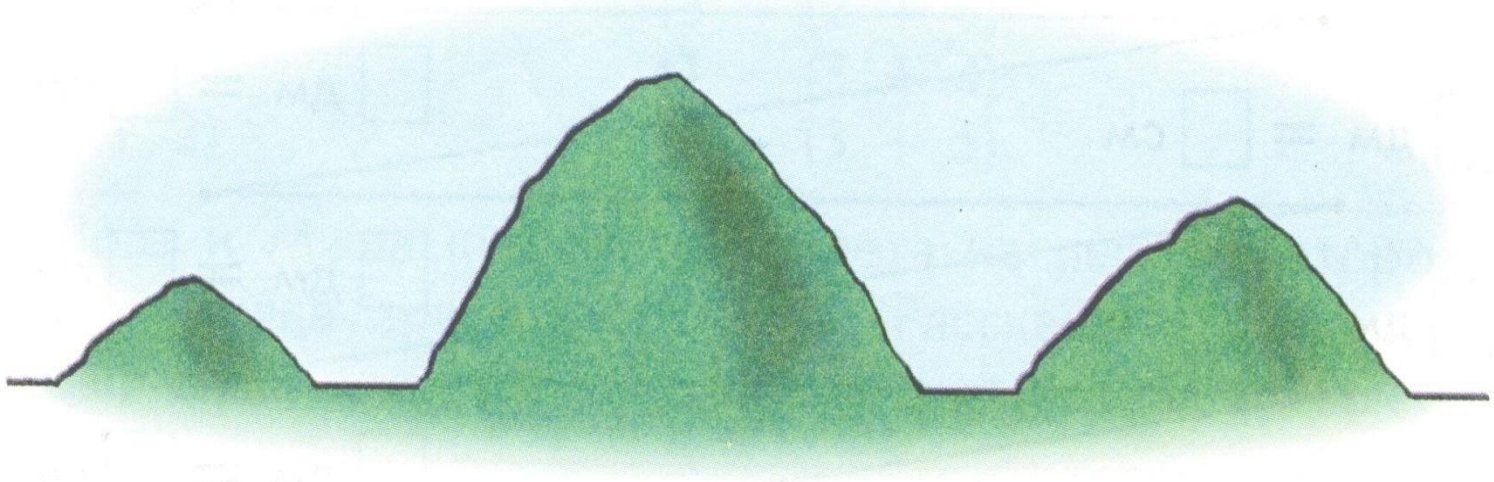

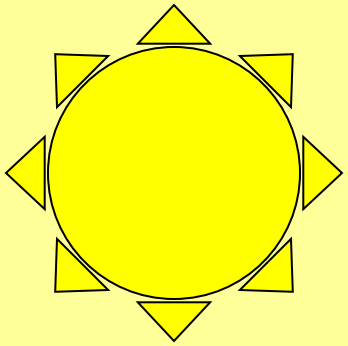

8 Отрезками обозначена наибольшая высота гор. Зелёный – Кавказ ские горы, коричневый – Уральские горы, жёлтый – Скандинавские красный – Альпы.

Назови горы наибольшей высоты, наименьшей высоты.

- Какие горы выше Уральских, но ниже Альп?

стр. 61

з. 9

8 * < 85

*0+5=65

*0>50

*3-*0=3

Спасибо!