Математика · 2 класс · УМК «Гармония»

Урок 28
Состав числа 12. Анализ схемы, рисунка

Автор презентации
Коровина Ирина Николаевна
учитель начальных классов
МБОУ «СОШ №9»
г.Сафоново Смоленской области

elenaranko.ucoz.ru

План урока:

Арифметический диктант

- Записывай ответы на каждый вопрос в одну строку через клетку;
- В случае, когда не знаешь ответа, ставь точку.
- Для проверки диктанта обменяйся тетрадями с соседом по парте;
- Исправляй неверные ответы в тетради соседа карандашом.

Задания и упражнения

elenaranko.ucoz.ru

Арифметический диктант

- Разность чисел 11 и 8
- Сумма чисел 9 и 3
- 12 уменьшить на 6
- 8 увеличить на 3
- На сколько число 7 меньше, чем 12
- Какой знак (<, >, =) поставить?

  12 – 5 … 11 – 6

elenaranko.ucoz.ru

Проверка:

3, 12, 6, 11, на 5, >

elenaranko.ucoz.ru

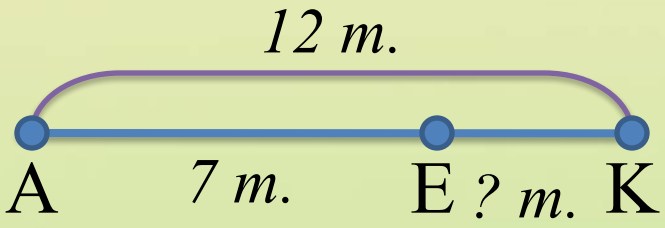

У Лены 12 тетрадей. Из них 7 в клетку, остальные в линейку.

- Объясни, что обозначает на схеме каждый отрезок.

- Сколько тетрадей в линейку?

12 – 7 =5(*т.*) – в линейку.

Ответ: *в линейку 5 тетрадей.*

elenaranko.ucoz.ru

Какова масса собаки? Масса кошки?

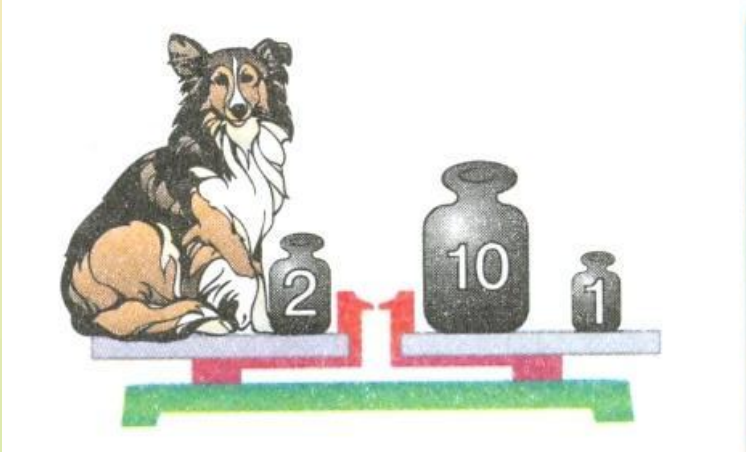

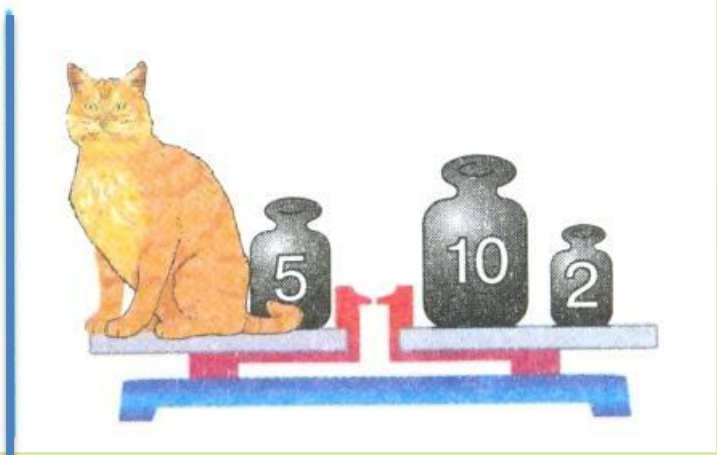

1) 10 + 1 = 11 (кг) – вес гирь на правой чаше весов.

2) 11 – 2 = 9 (кг) – масса собаки

1) 10 + 2 = 12 (кг) – вес гирь на правой чаше весов.

2) 12 – 5 = 7 (кг) – масса кошки

Ответ: *вес собаки – 9 кг, вес кошки – 7 кг.*

elenaranko.ucoz.ru

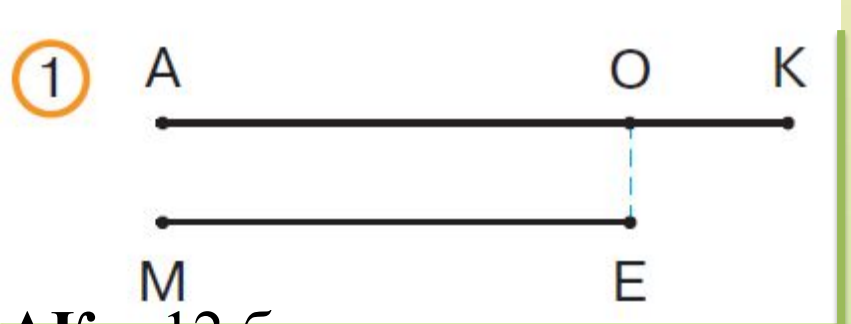

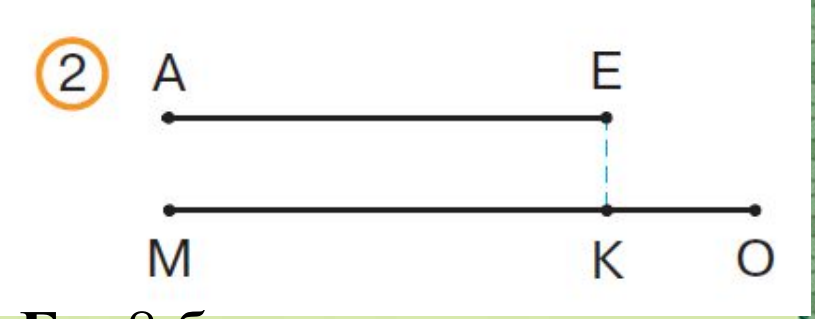

В одной коробке 12 брикетов мороженого, а в другой – 8.

- Объясни, что обозначает на схеме каждый отрезок.

АК – 12 брикетов мороженого

МЕ – 8 брикетов мороженого

ОК – на столько брикетов мороженого больше в одной пачке, чем в другой

АЕ – 8 брикетов мороженого

МО – 12 брикетов мороженого

КО – на столько брикетов мороженого меньше в одной пачке, чем в другой

12 – 8 = 4 (бр.) – на столько больше в одной пачке, чем в другой

elenaranko.ucoz.ru

Найди значения выражений

• Используя каждое полученное равенство, составь два других, применяя правила:

Если из уменьшаемого вычесть значение разности, то получится вычитаемое.

Если к значению разности прибавить вычитаемое, то получится уменьшаемое.

10 – 4 = 6	**9 – 6 = 3**	**8 – 3 = 5**
10 – 6 = 4	**9 – 3 = 6**	**8 – 5 = 3**
6 + 4 = 10	**3 + 6 = 9**	**5 + 3 = 8**

elenaranko.ucoz.ru

Источники

Шаблон выполнен в программе Adobe Photoshop CS2. Для создания использовались изображения:

- *паттерны для создания первой линии рамки и фона (скачиваются в архиве):*
  http://allday2.com/index.php?newsid=49914
- *картинка для создания второй линии рамки:*
  http://www.squidfingers.com/patterns/1/ (у картинки своего адреса нет, скачивается со страницы в архиве)
- *картинка для создания обводки:*
  http://img-fotki.yandex.ru/get/5636/132005175.28/0_88a8d_2410f0d3_S

Автор шаблона Ранько Елена Алексеевна *Сайт: http://elenaranko.ucoz.ru/*

Задания для презентации:

Н.Б.Истомина Математика 2 класс /ч.1/Смоленск: Ассоциация XXI век, 2012г.

Н.Б.Истомина, Г.Г. Шмырёва Математика/Контрольные работы/ 2 класс. Смоленск: Ассоциация XXI век, 2013г.