Урок математики в 1 классе

Учитель МОУ лицей №1 г. Цимлянска: Бугаёва Н.И.

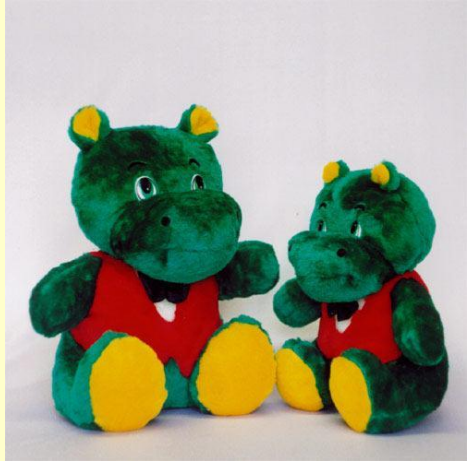

Найди лишнюю фигуру

1.

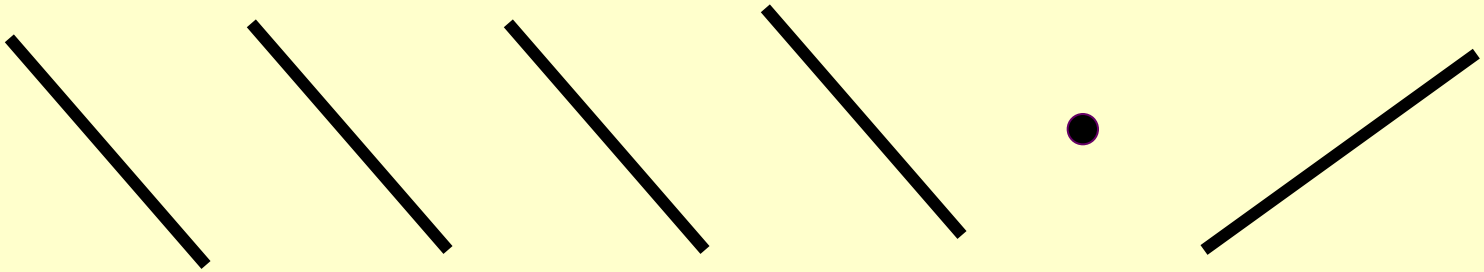

2.

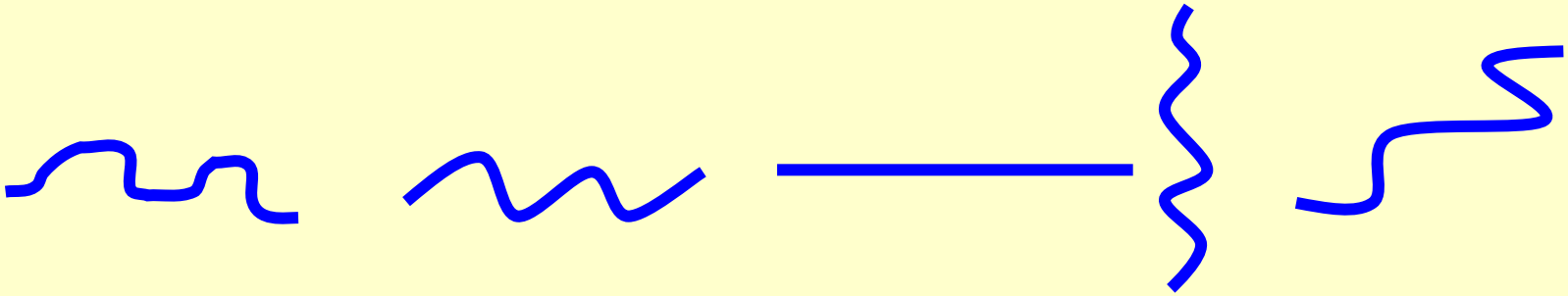

3.

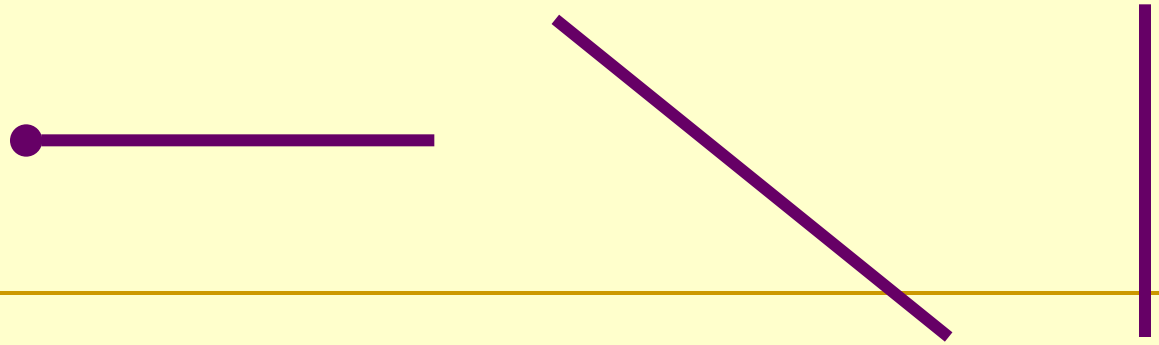

Сколько у солнышка лучей?

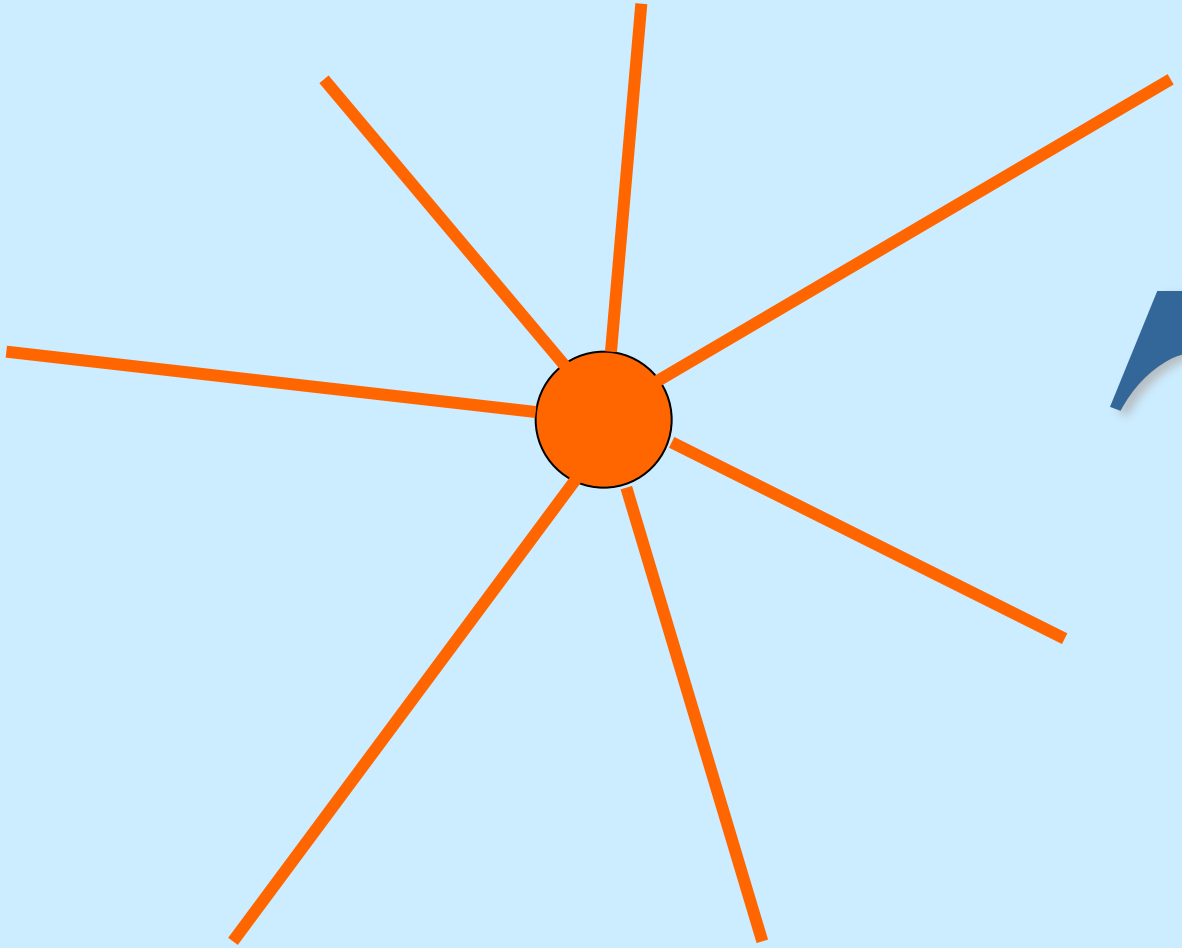

7

Какие числа пропущены?

9 2

3 9

Назови числа от большего к меньшему

8, 7, 3, 9, 1, 4, 6

Математический диктант

Какое число стоит перед числом 6?

А) 8, 7, 3, 9

Б) 1, 5, 8, 4

Какое число стоит за числом 6?

А) 8, 7, 3, 9

Б) 1, 5, 8, 4

Какое число стоит между числами 4 и 2?

А) 8, 7, 3, 9

Б) 1, 5, 8, 4

Какое число стоит перед числом 2?

А) 8, 7, 3, 9

Б) 1, 5, 8, 4

Какое число стоит за числом 3?

А) 8, 7, 3, 9

Б) 1, 5, 8, 4

Какое число стоит между числами 7 и 9?

А) 8, 7, 3, 9

Б) 1, 5, 8, 4

Назови соседей 5?

А) 8, 7, 3, 9

Б) 1, 6, 8, 4

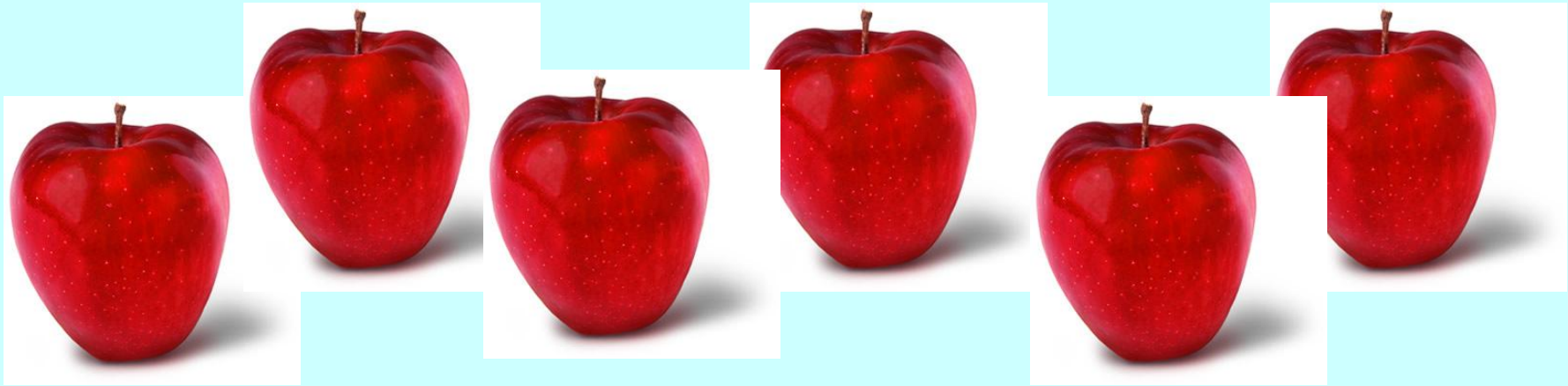

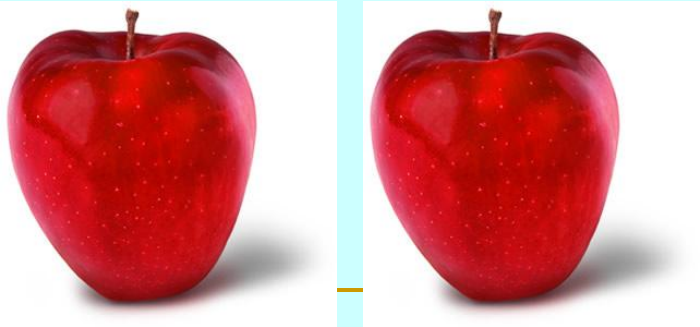

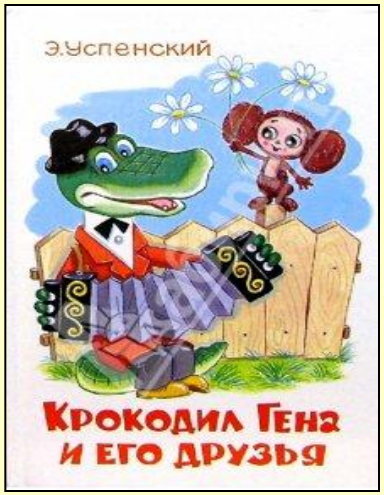

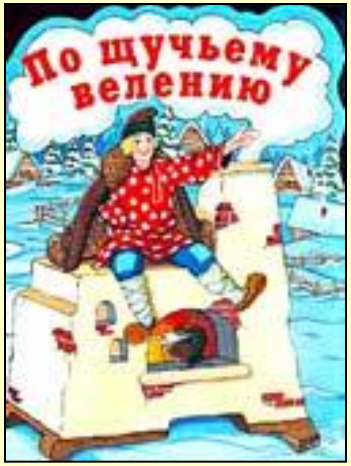

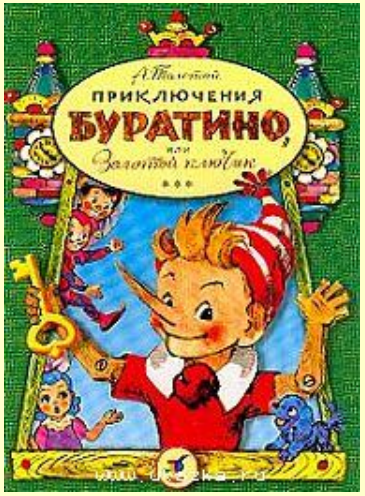

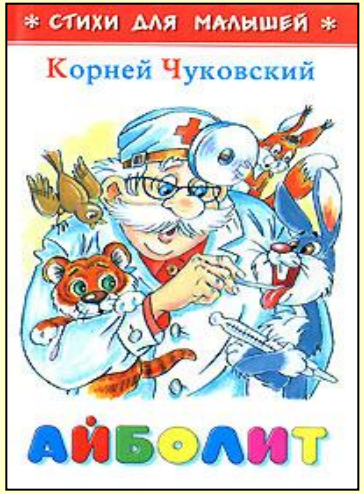

6 + 2 = 8

слагаемое **слагаемое** **сумма**

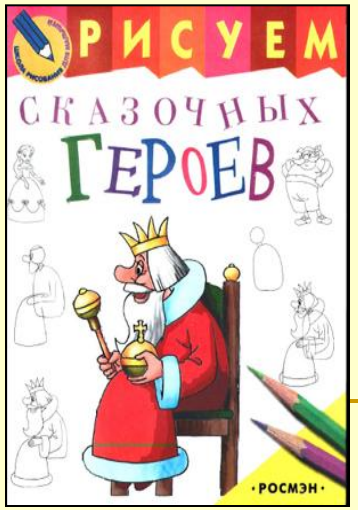

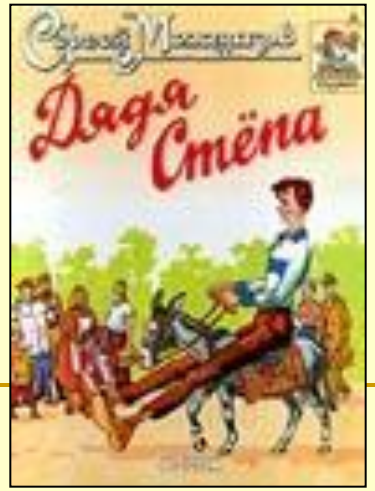

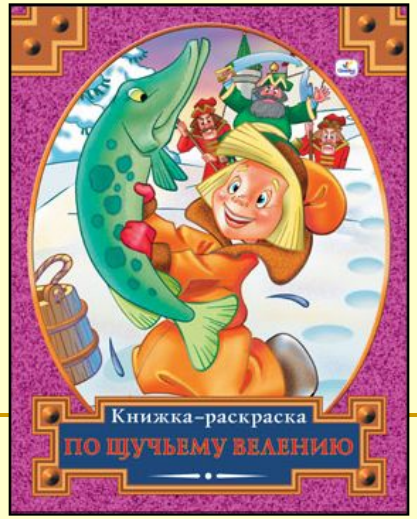

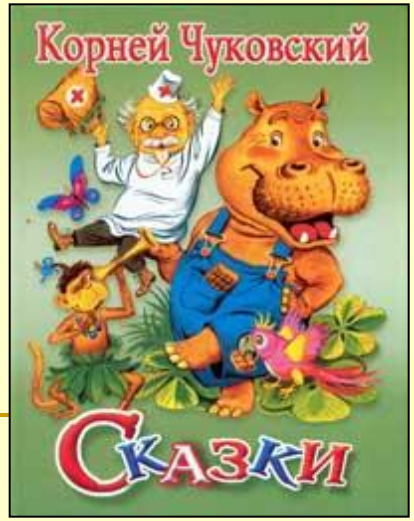

4 + 4 = 8

слагаемое слагаемое сумма

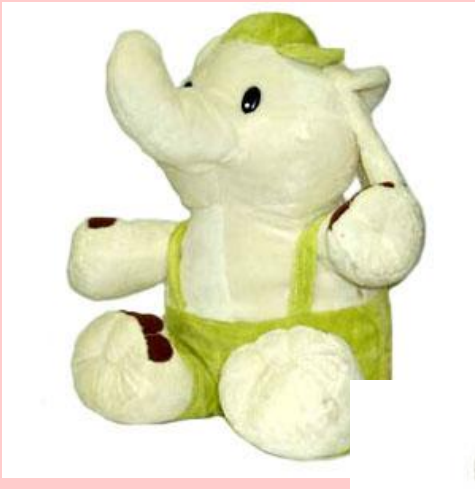

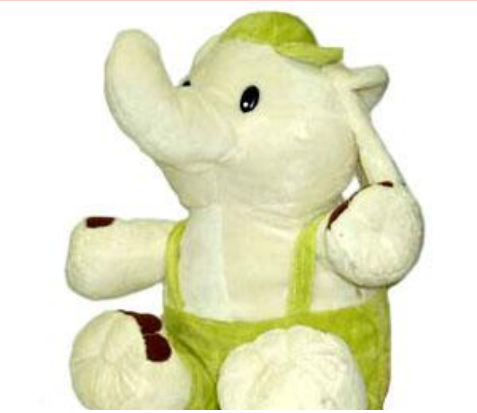

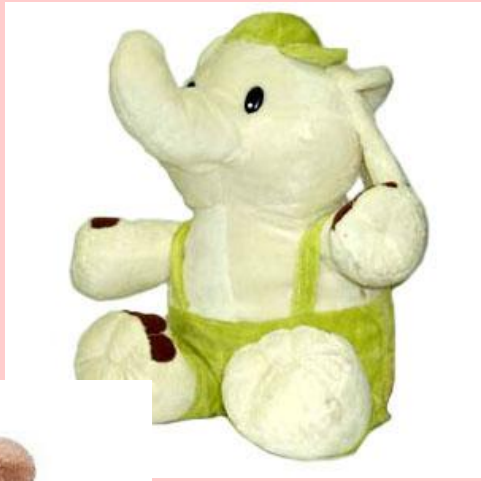

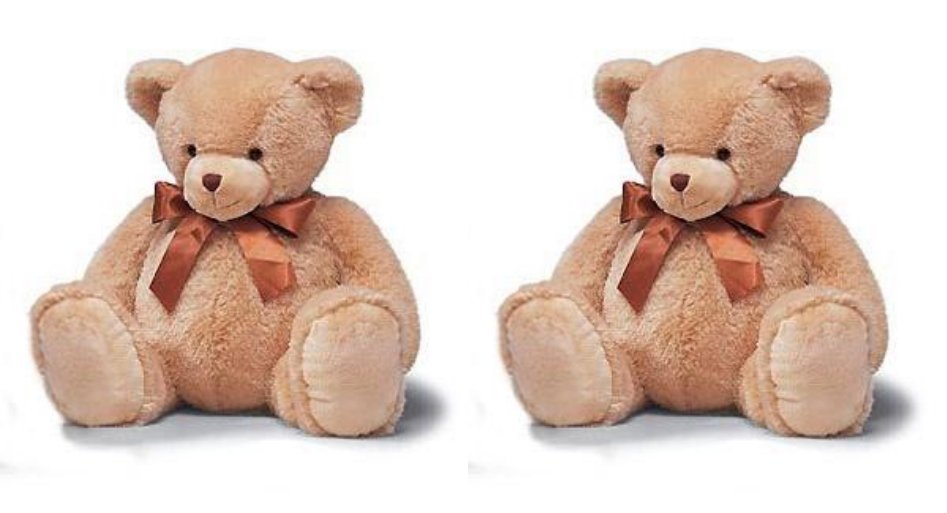

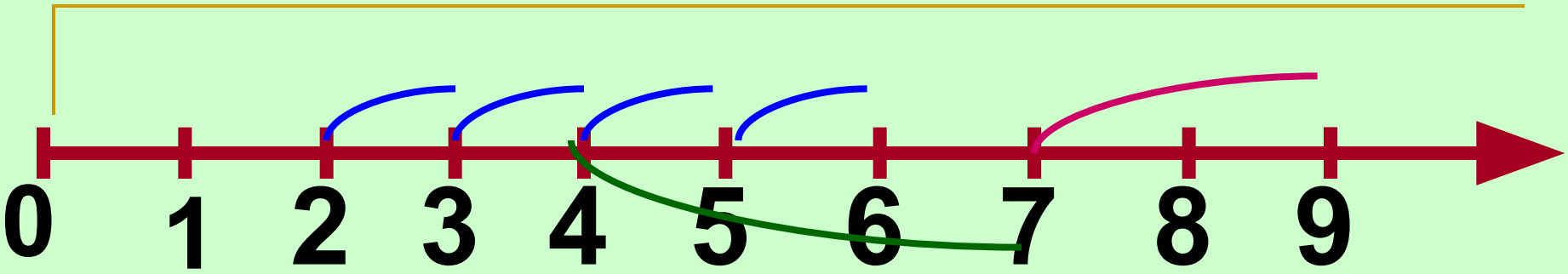

3 + 2 = 5

слагаемое **слагаемое** **сумма**

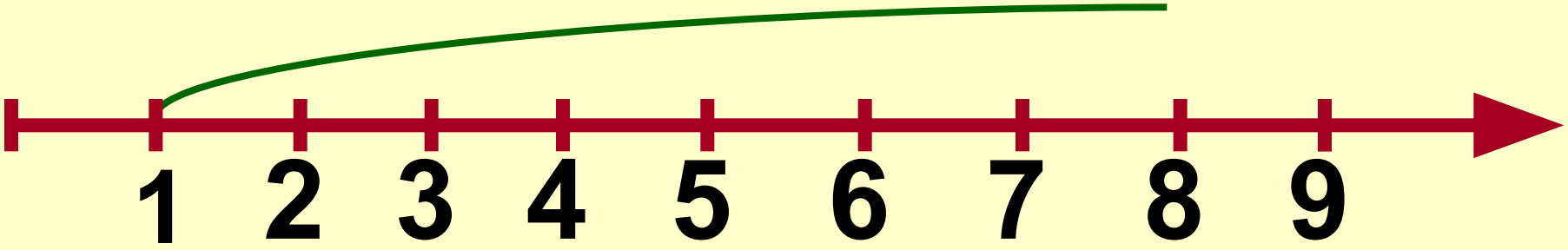

$$2 + 4 = 6$$

$$4 + 3 = 7$$

$$7 + 2 = 9$$

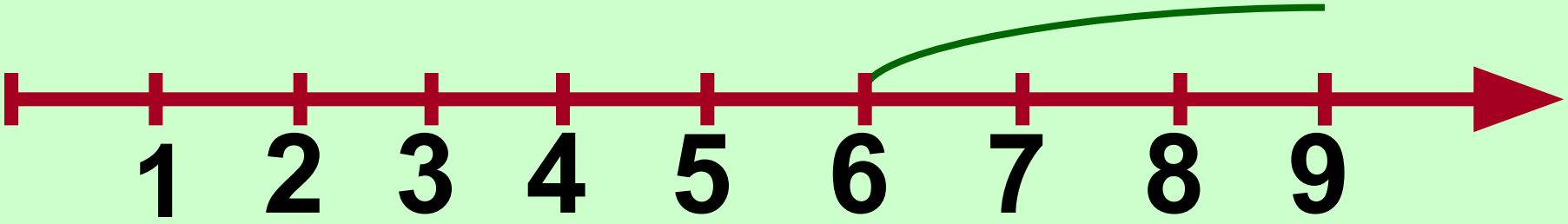

$$1 + 7 = 8$$

сумма

значение суммы

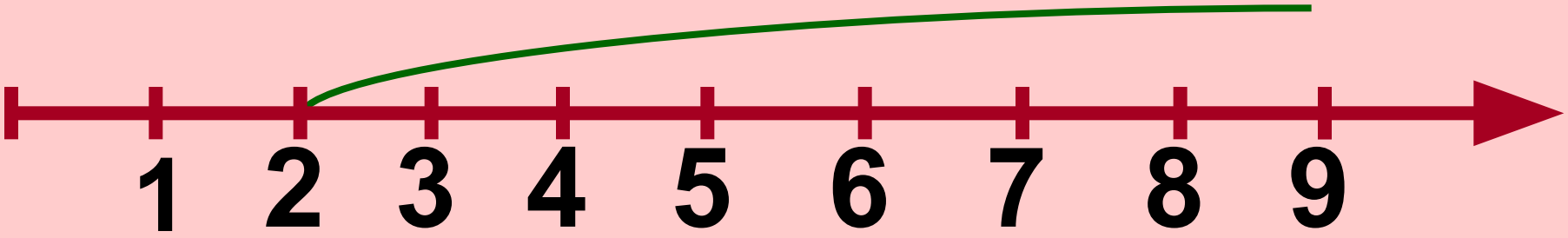

$$6 + 3 = 9$$

сумма

значение суммы

$$2 + 7 = 9$$

сумма

значение суммы

$5 + 1 = 6$

$4 + 2 = 6$

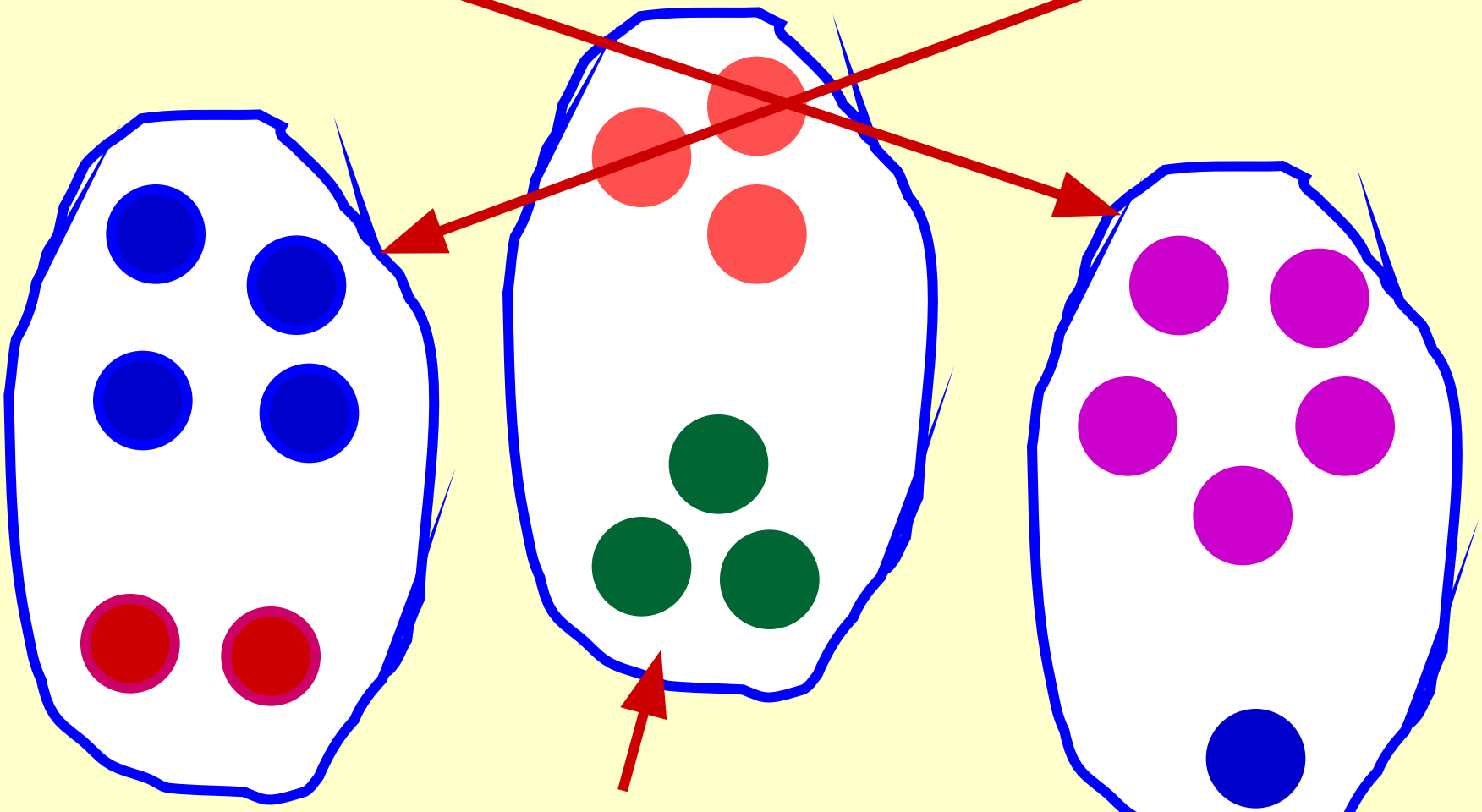

$3 + 3 = 6$