Устный счёт

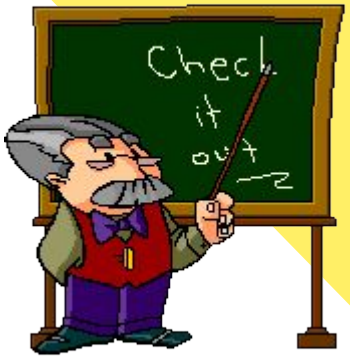

МОУ СОШ №6
Метелкина Н.А.

Какие числа называются целыми?

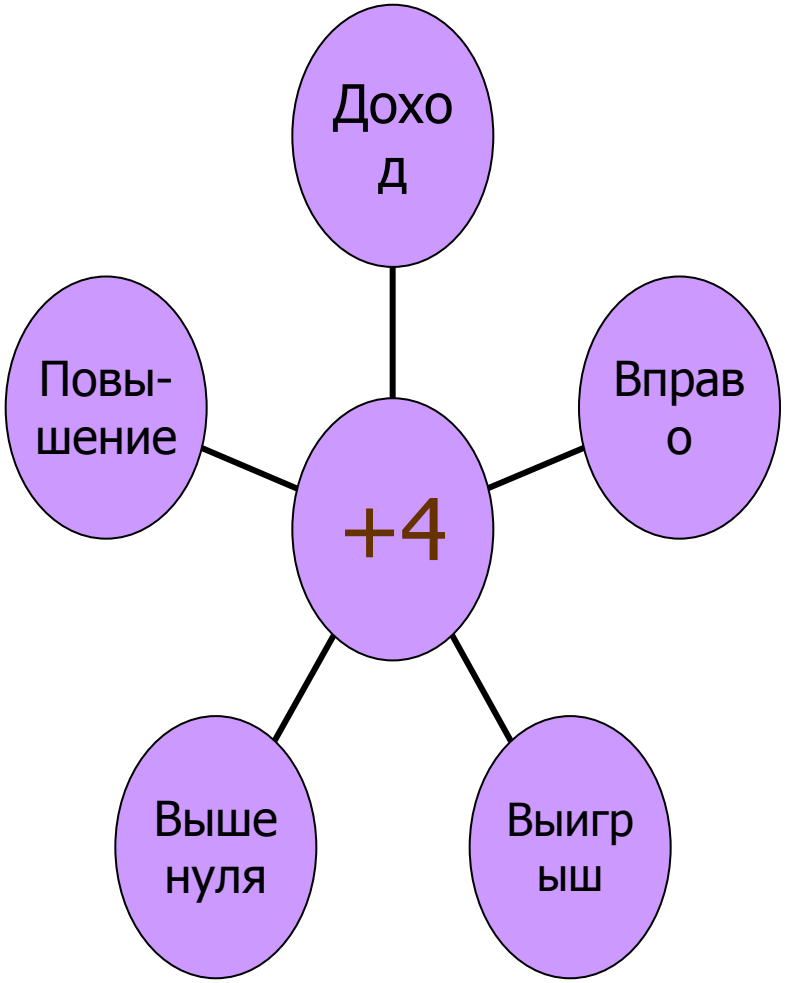

…-3;-2;-1;0;1;2;3…

Дохо
д
Повы-
шение
Вправ
о
+4
Выше
нуля
Выигр
ыш

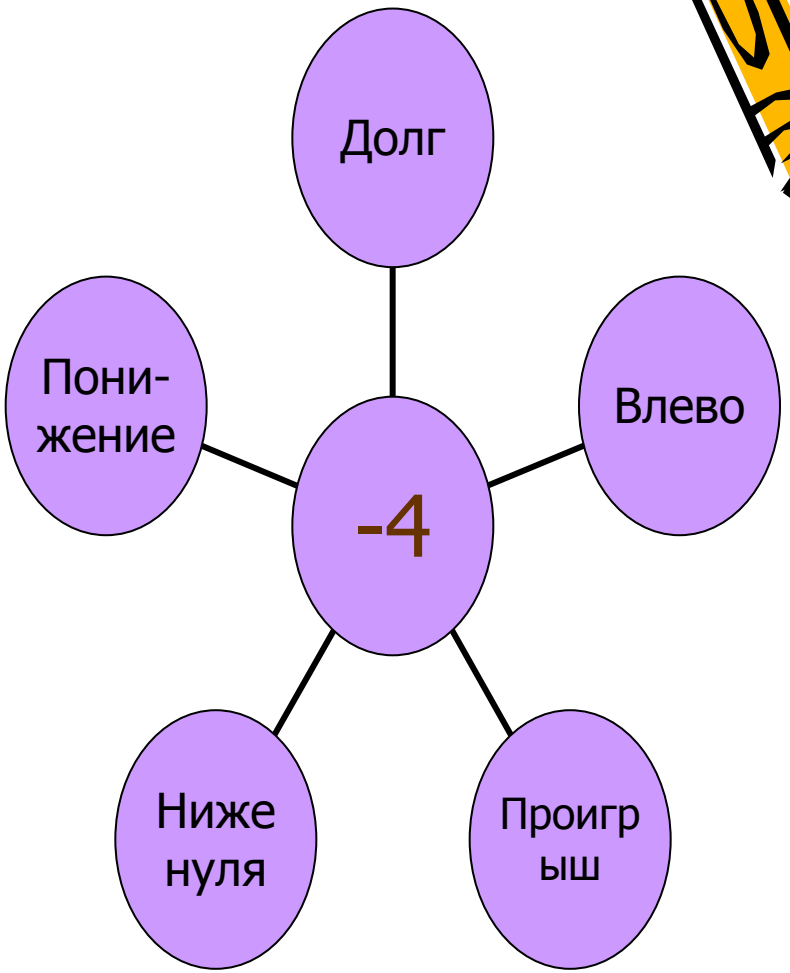
Долг
Пони-
жение
Влево
-4
Ниже
нуля
Проигр
ыш

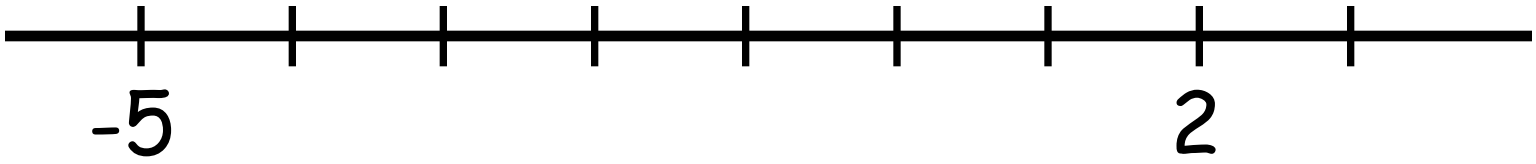

Что изображено на рисунке?

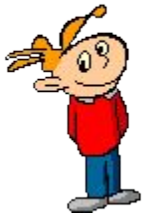

Чего не хватает на этом чертеже?

Каково расстояние (в ед. отрезках) между:

0 и a

-a и 0

-a и a

a и -3a

Вычислите:

- $|-7|+|-15,2|$;
- $|-40|+2|-1,5|$;
- $|-56|:4+|-4|$.

Решите уравнения:

- $|x|-2=0$;
- $|-y|=7$;
- $|x-8|=0$.

Сравните:

- 0 и 800;
- -45 и -20;
- -68 и 0;
- -2/9 и 5/9;
- -4,5 и 2,5;
- -3,11 и -3,1;

- Большой – маленький
  Длинный – короткий

Как называются эти слова в русском языке?

Продолжите:

- Плюс - …;
- 3 - …;
- -11 - …

А в математике?

Найдите сходство и различие в выражениях:

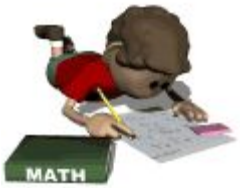

- $3 + 5$
- $-3 + (-5)$

- $6 + 4$
- $-6 + (-4)$

Сложение отрицательных чисел

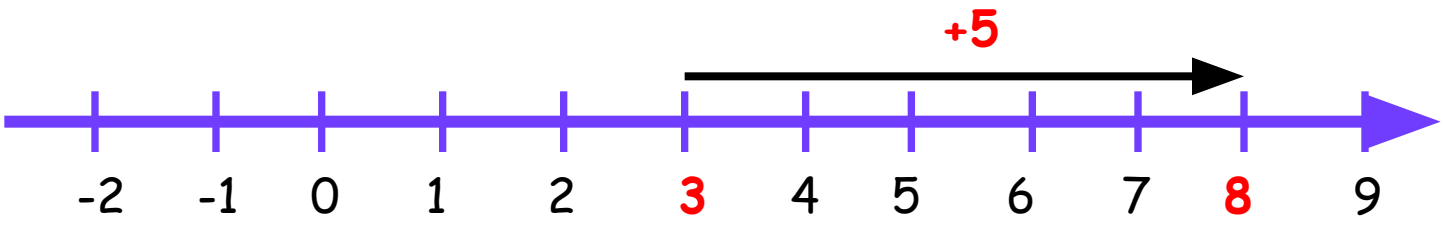

Цели урока:

- Сформулировать правило сложения отрицательных чисел;
- Закрепить правило решением упражнений;
- Проверить себя с помощью самостоятельной работы.

+5
-2
-1
0
1
2
3
4
5
6
7
8
9

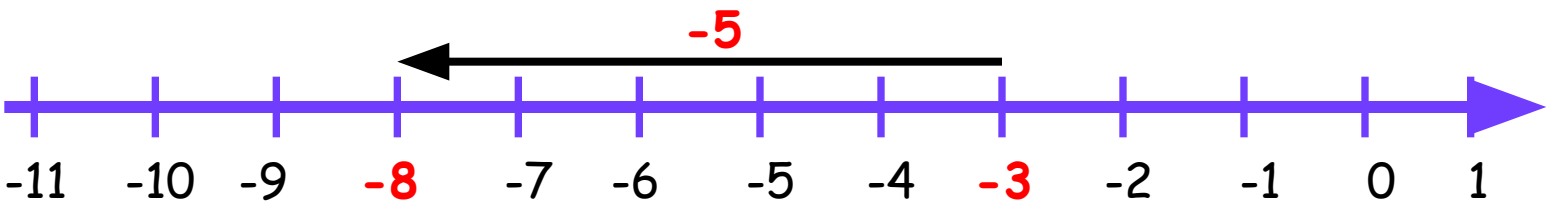
-5
-11
-10
-9
-8
-7
-6
-5
-4
-3
-2
-1
0
1

Вычислите устно:

- -100 + (-80) = ?
- -3/4 + (-1/4) = ?
- -1,5 + (-4,5) = ?
- -135 + (-267) = ?
- -6,3 + (-1,7) = ?
- -2/3 + (-5/6) = ?

- -5 + (-4)
- -20 + (-15)
- -35 + (-9)
- -7 + (-14)
- -17 + (-8)
- -5 + (-238)
- -1,6 + (-4,7)
- -5,6 + (-2,4)

Ответы:

-9
-35
-44
-21
-25
-243
-6,3
-8

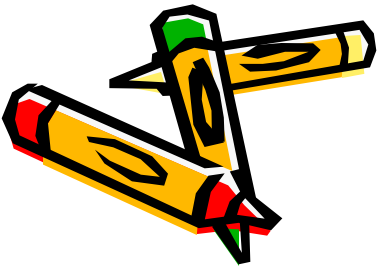

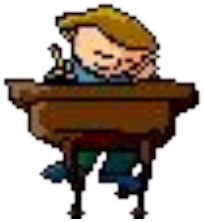

Домашнее задание:

- Выучить правило в учебнике на странице 174;
- Выполнить № 1040;
- Творческое задание: приготовить рассказ о роли отрицательных чисел в нашей жизни.

Спасибо за урок!

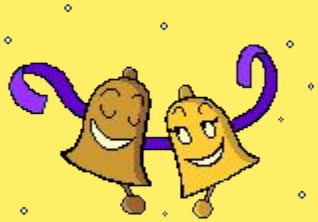