Задачи в стихах
Часть 1

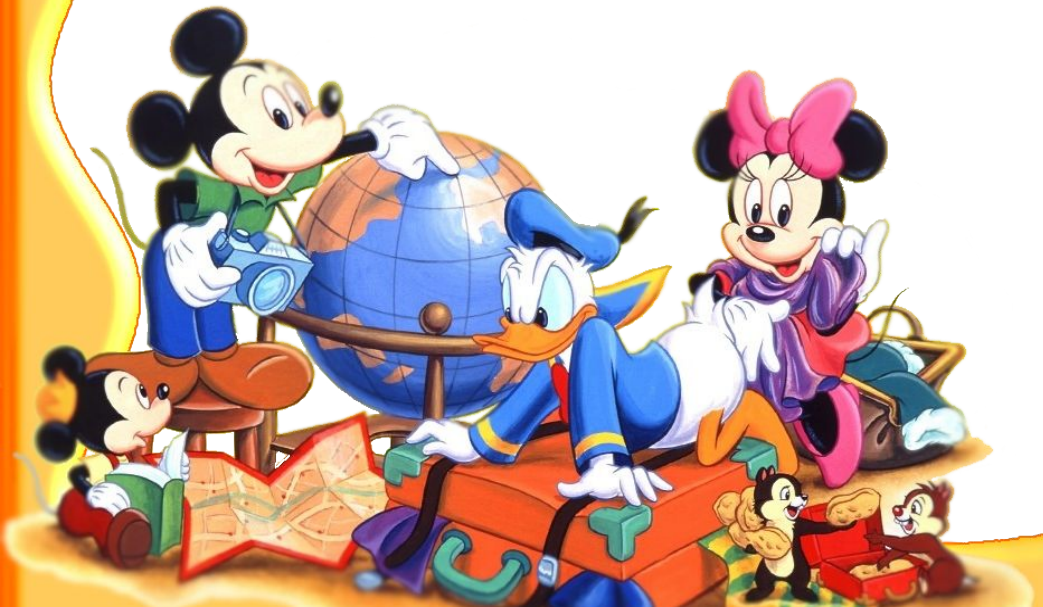

ОДИН

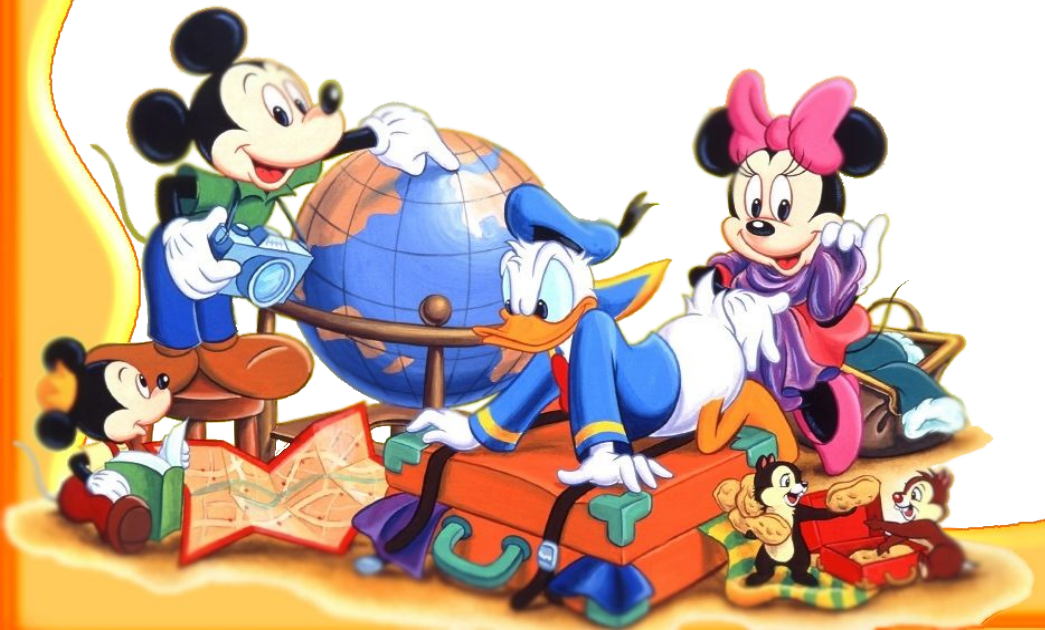

Сколько бубликов в мешок положил ты, Петушок? - Два, но дедушке дадим, и останется...

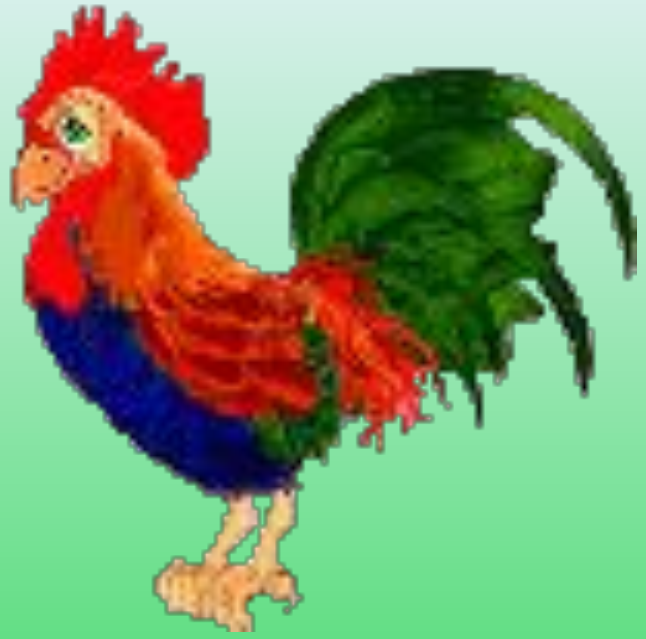

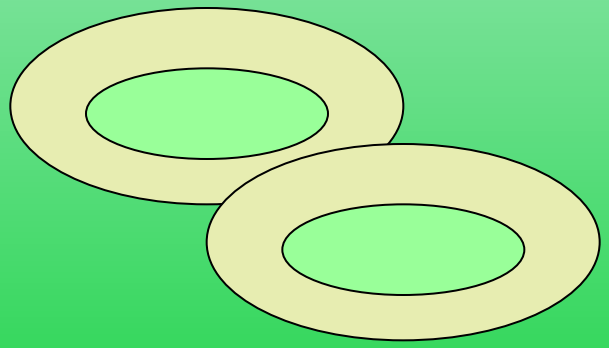

$2 - 1 = 1$

ДІВА

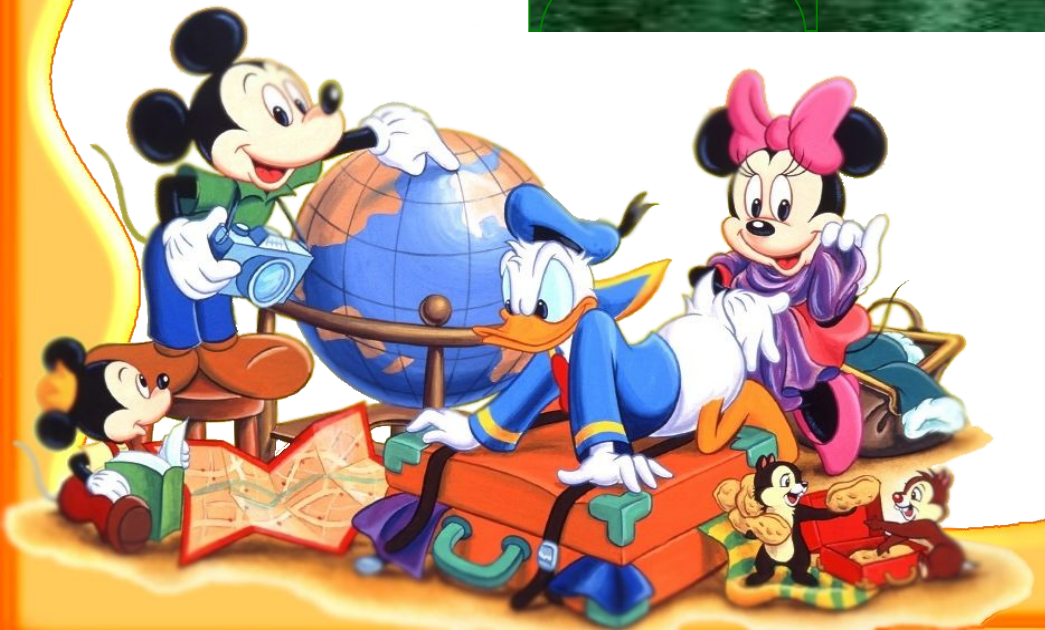

На крыльце сидит щенок, греет свой пушистый бок. Прибежал еще один и уселся рядом с ним. Сколько стало всех щенят, мы, что на крыльце сидят?

$1 + 1 = 2$

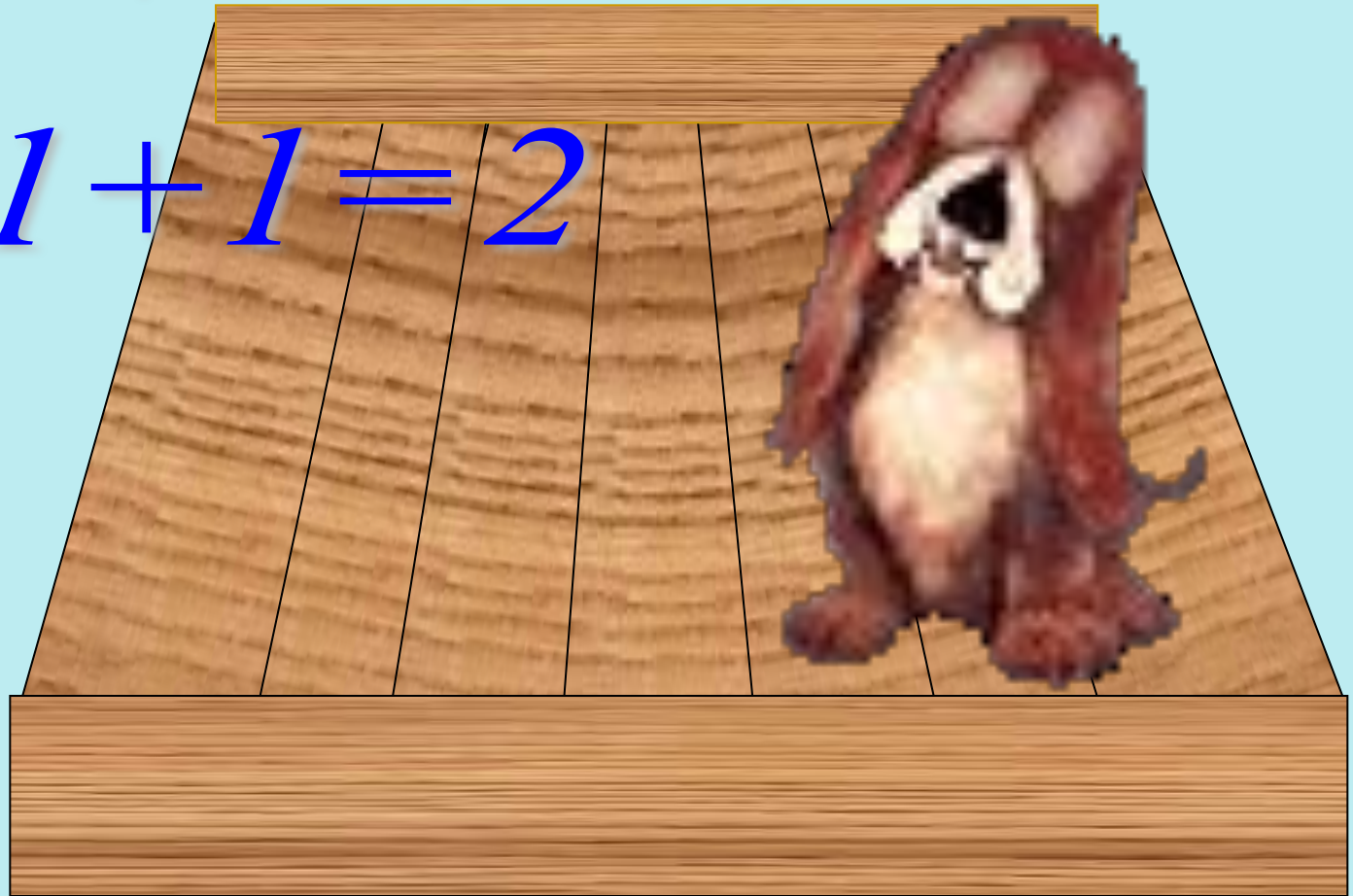

Утка морковку в корзинке несла. Этой покупкой довольна была. Если морковку еще ей купить, сколько их будет? Ты можешь сложить?

$$1 + 1 = 2$$

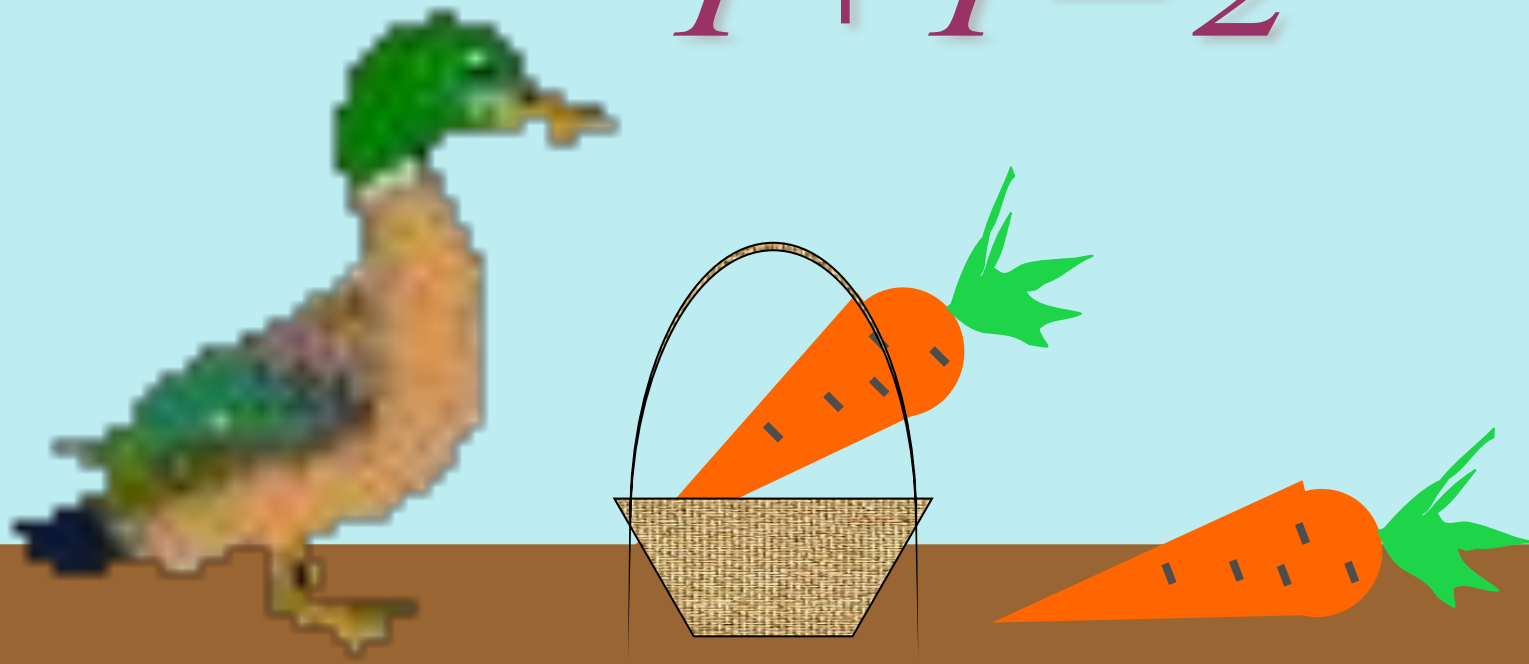

Потеряла Золушка башмачок. Принесла с призёнка - и молчок. Стали ей потерянный примерять. Сколько же у Золушки их опять?

$$1+1=2$$

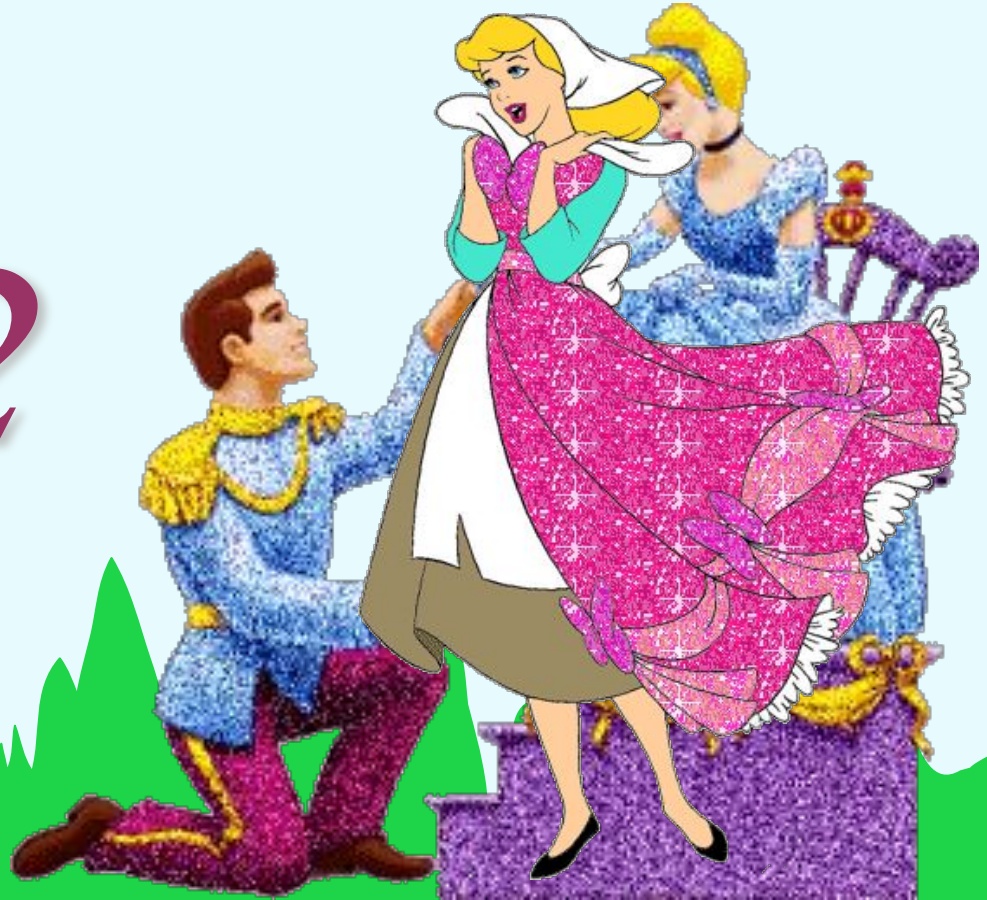

Кум и кума не приложат ума, Сколько тарелок нужно подать, Чтоб каждому щи Из отдельной хлебать?

$$1+1=2$$

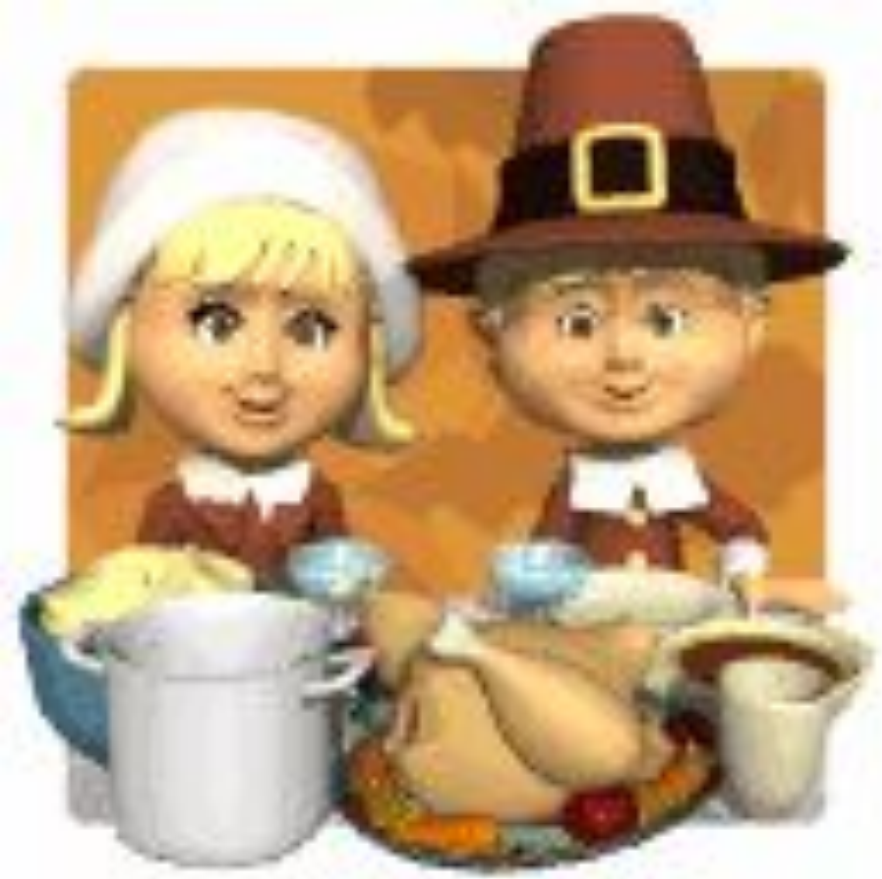

Карандаш один у Миши, Карандаш один у Гриши. Сколько же карандашей У обоих малышей?

$$1 + 1 = 2$$

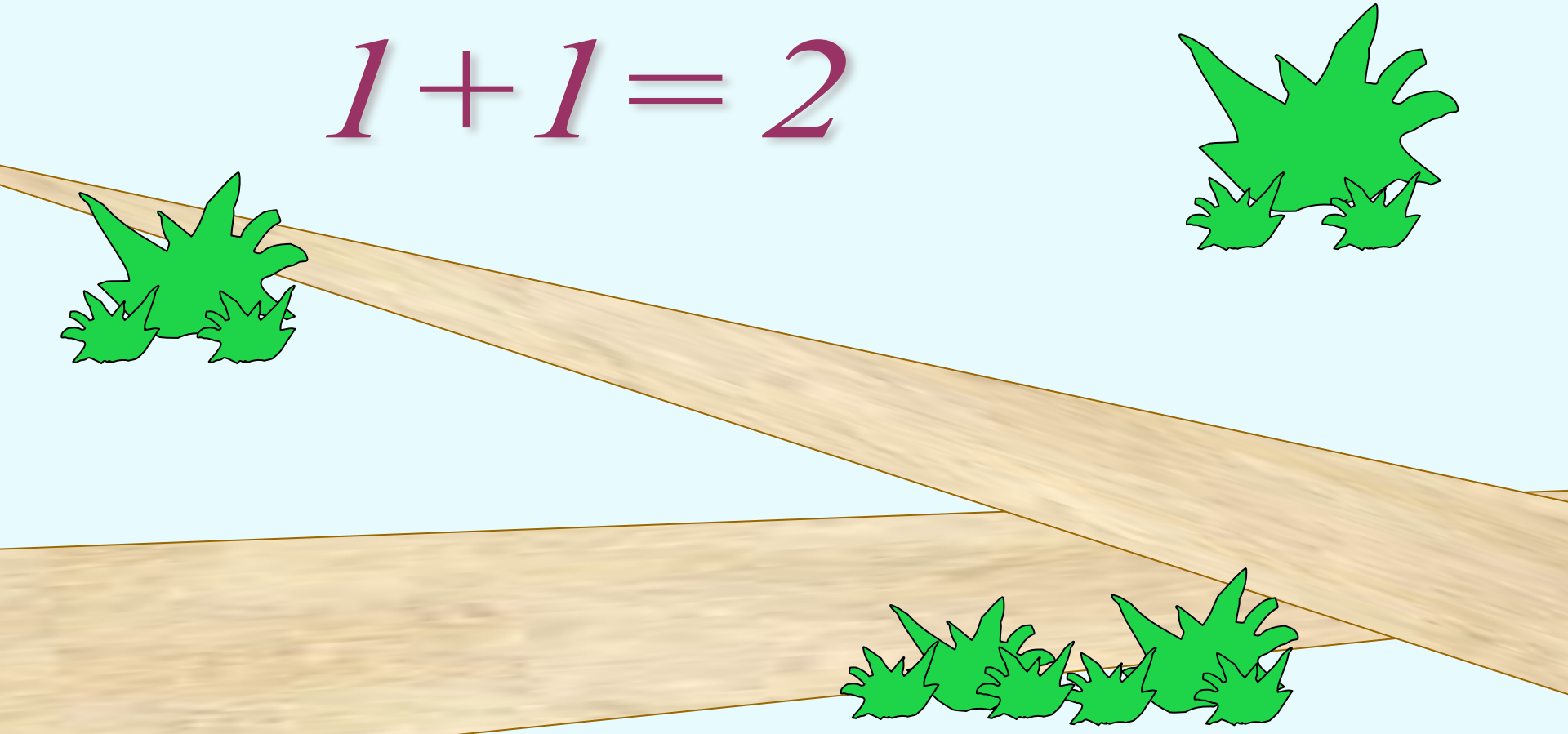

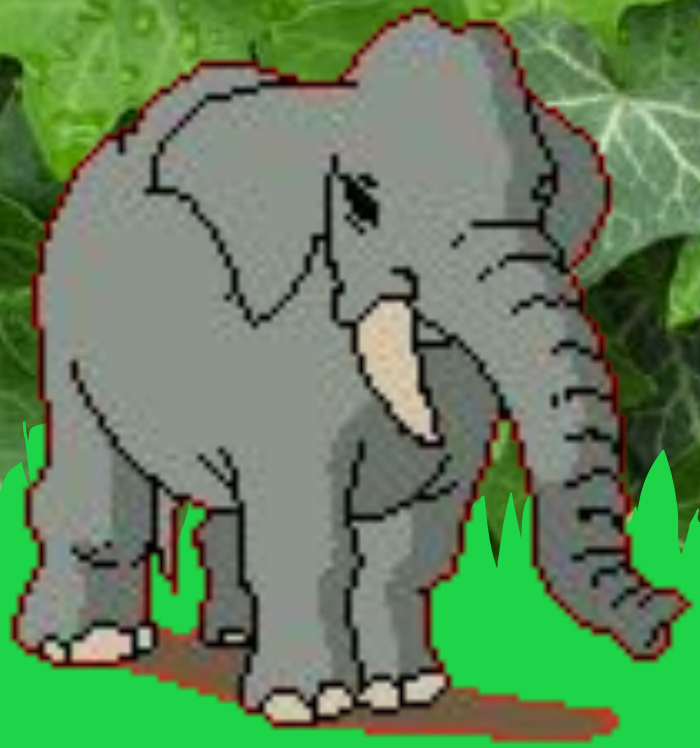

Гуляет в джунглях старый слон, И одинок, и грустен он. Но подошел к нему сынок, И больше слон не одинок

$$1 + 1 = 2$$

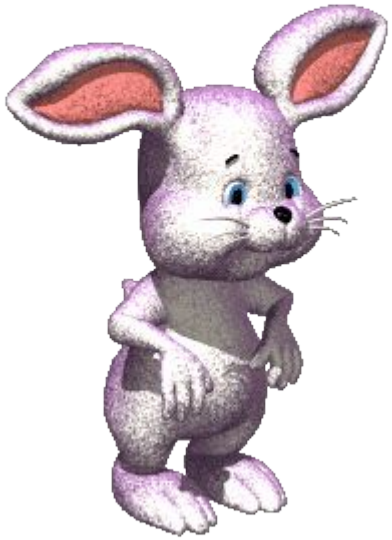

У домика утром два зайца сидели. И дружно веселую песенку пели. Один убежал, а второй вслед глядит. Сколько у домика зайцев сидит?

$$2 - 1 = 1$$

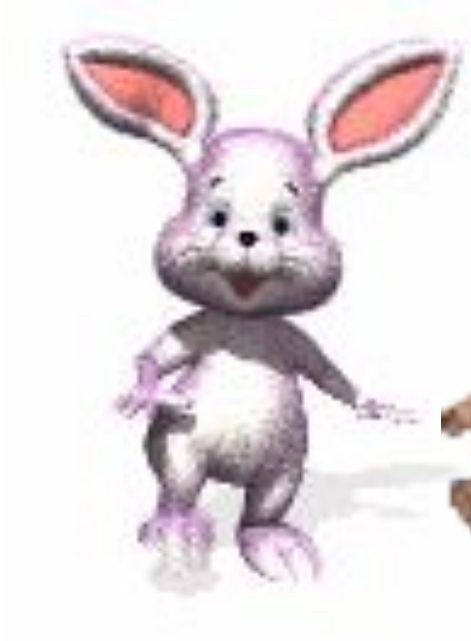

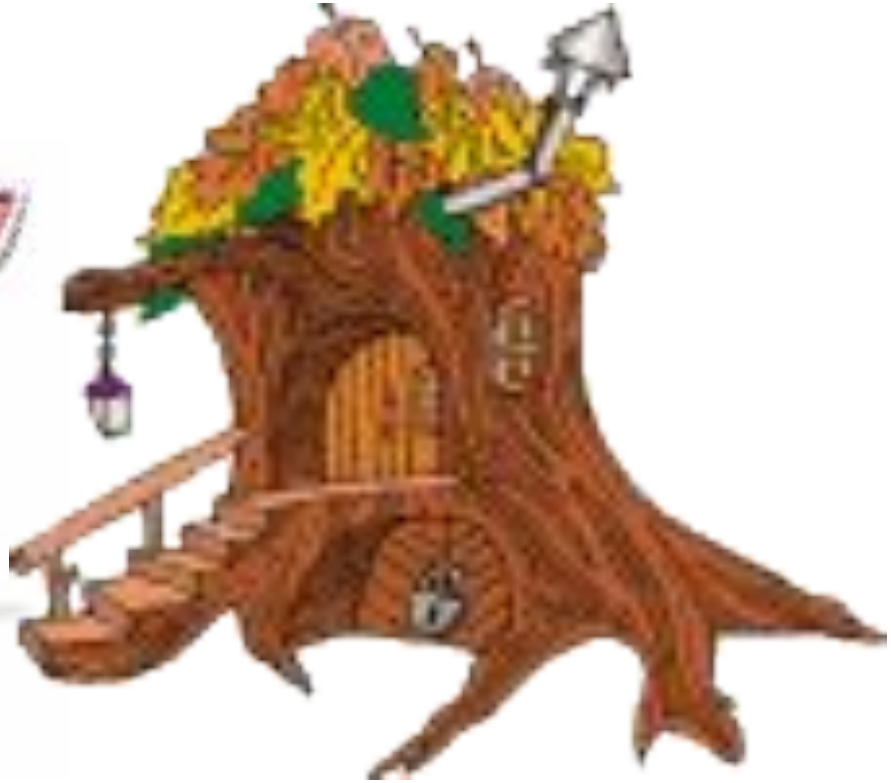

ТРИ

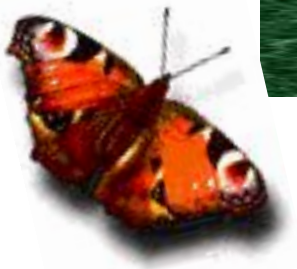

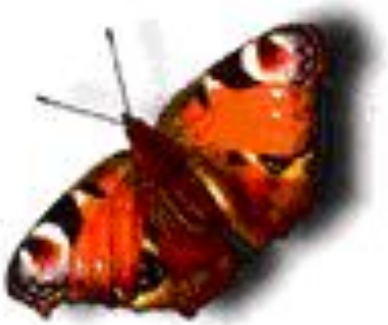

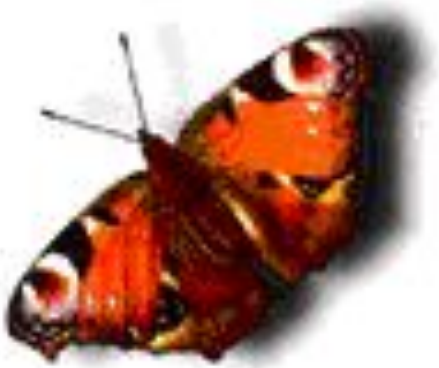

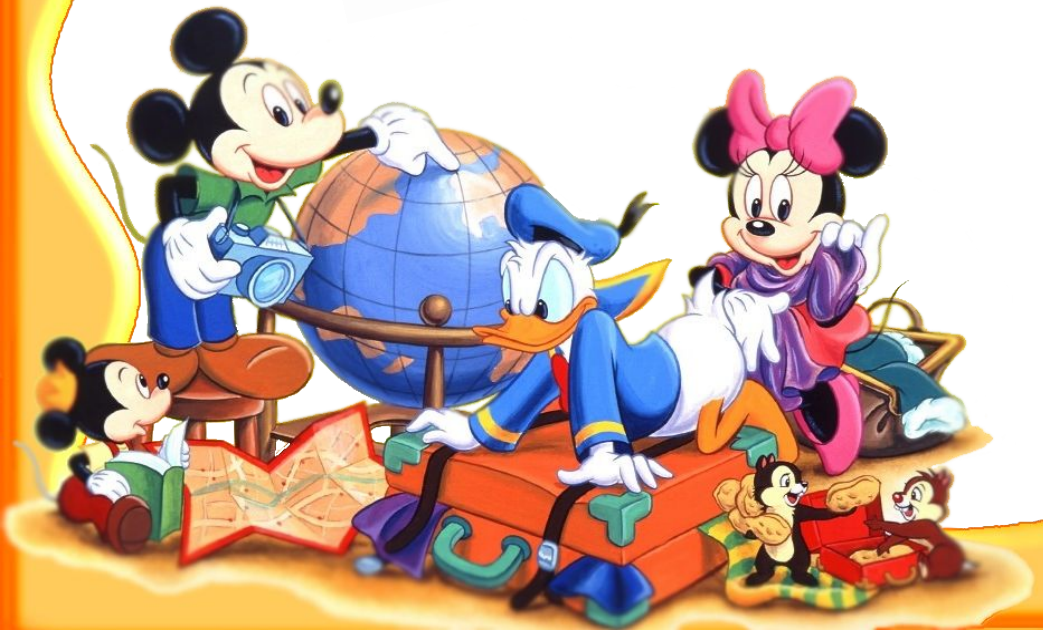

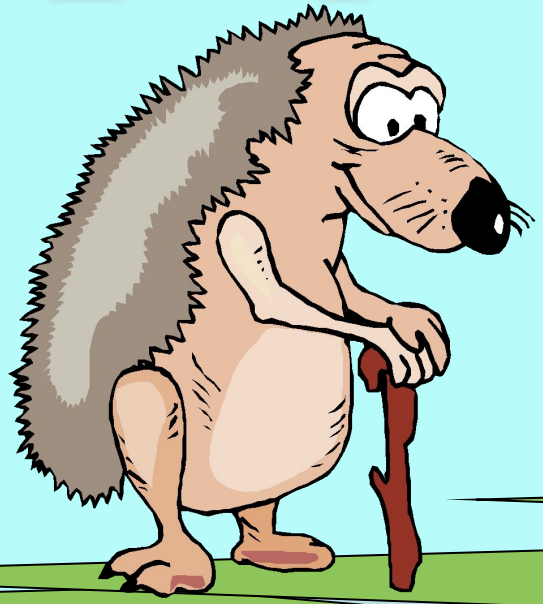

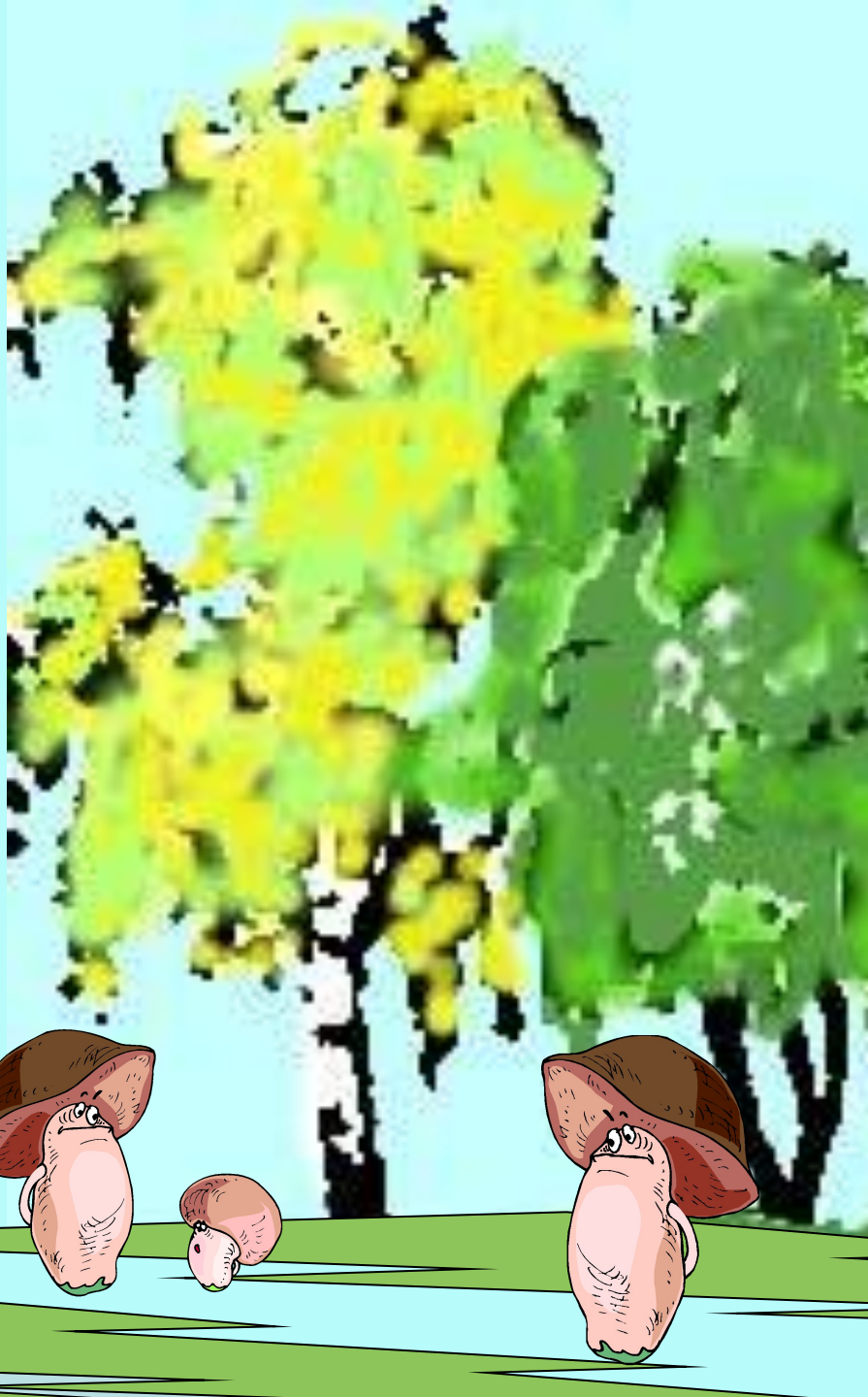

Ежик по саду шел. Вдруг он грибы нашел. Два подосиновика, один – у березы. Сколько всего грибов ежик нашел?

$$2+1=3$$

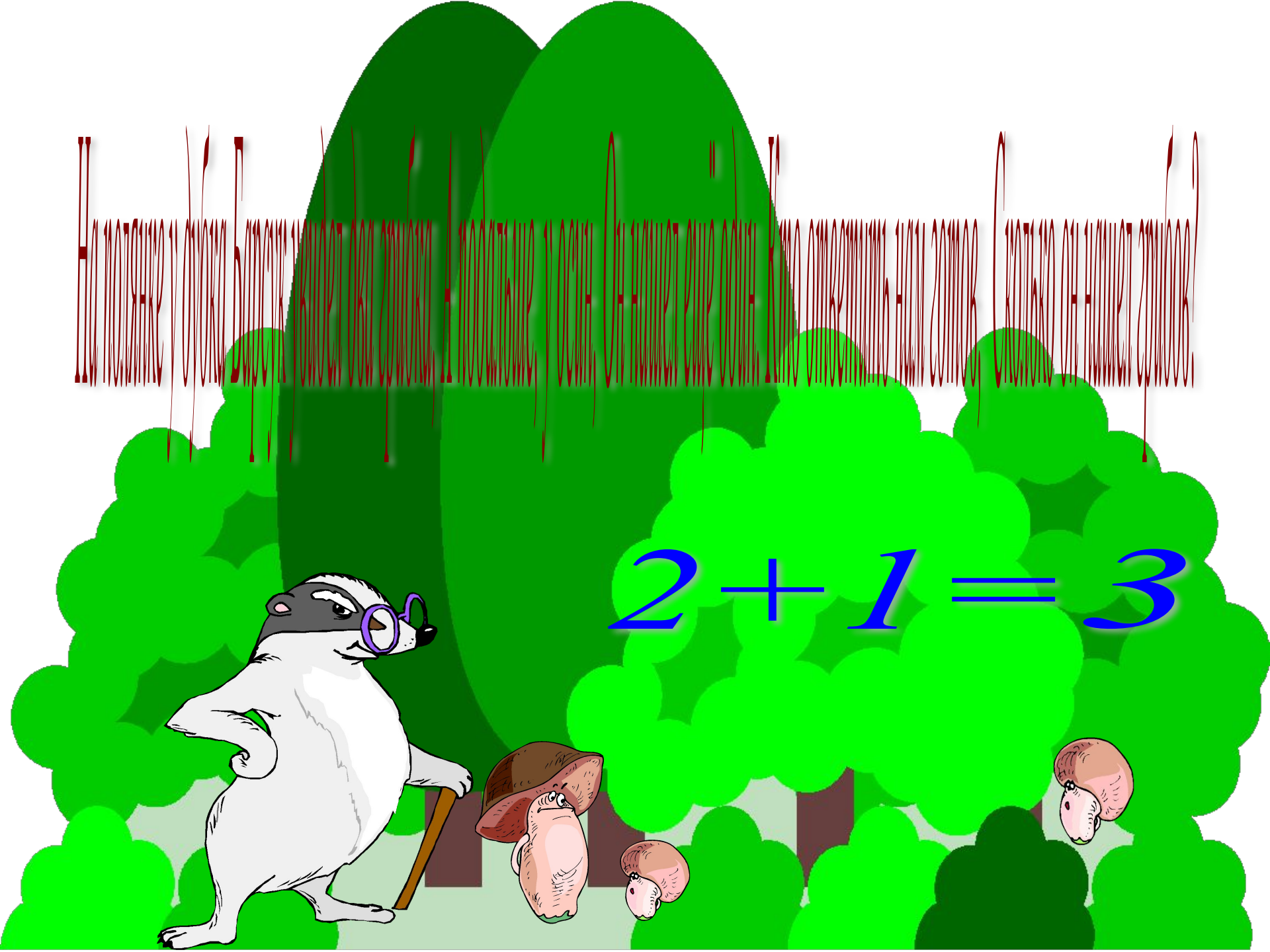

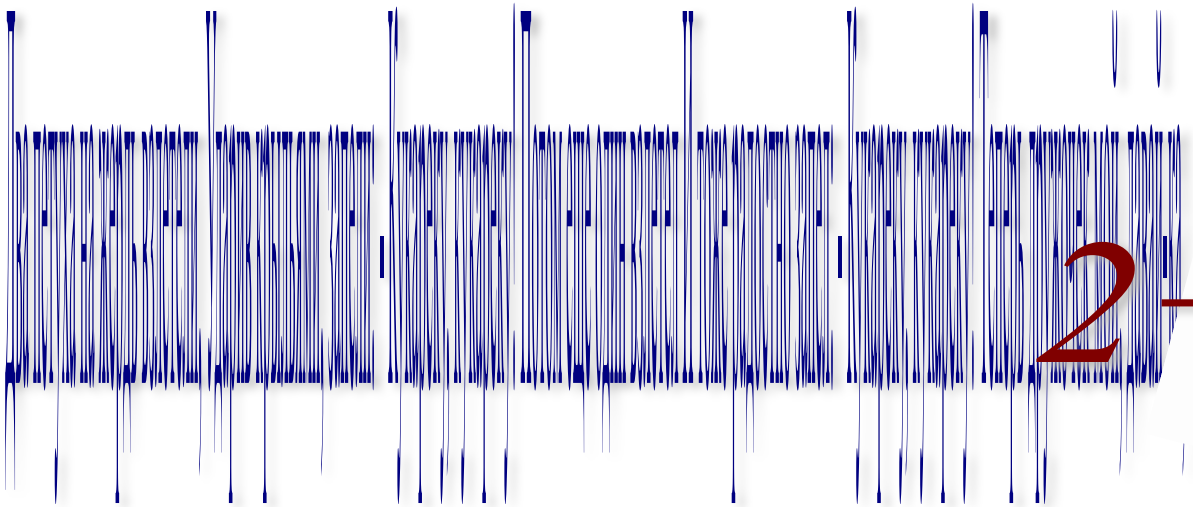

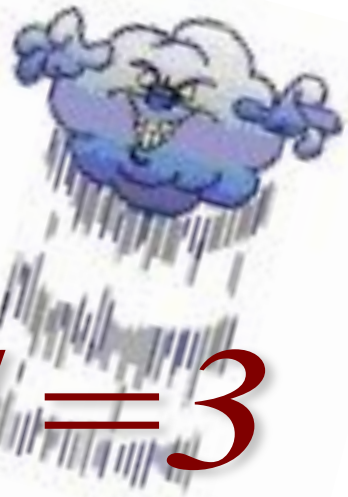

На полянке у опушки Встретились два грибника. Подошли к ним грибы, Вот и вышло нас пятеро, Сколько же нашли грибов?

$$2+1=3$$

$2+1=3$

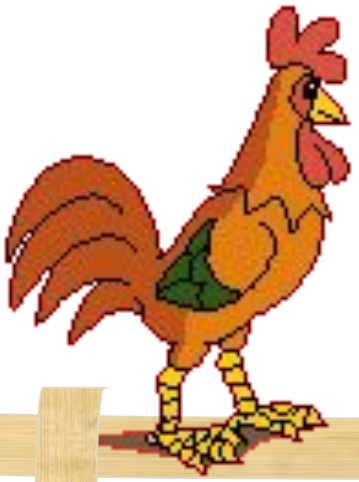

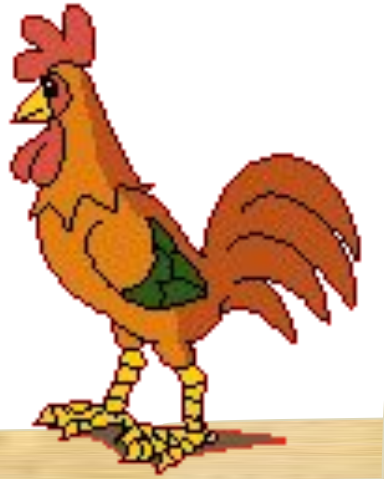

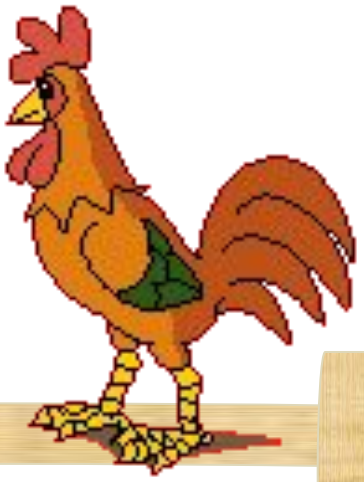

Всех петухов пересчитай-ка!

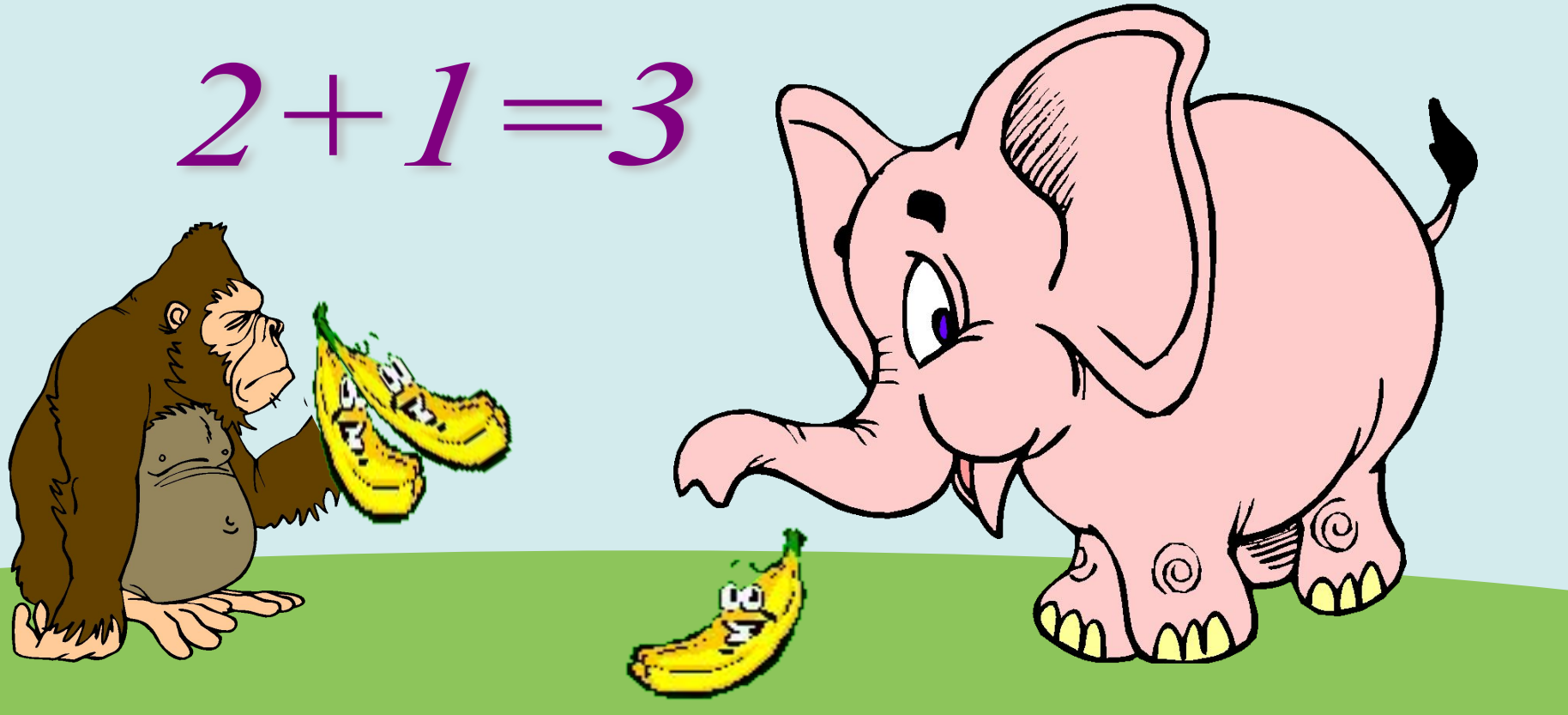

Принесла слону обезьяна два банана. Вот обрадовался подарком великан. Был один банан у него, посмотрите. Теперь сколько стало всего, подскажите.

$$2+1=3$$

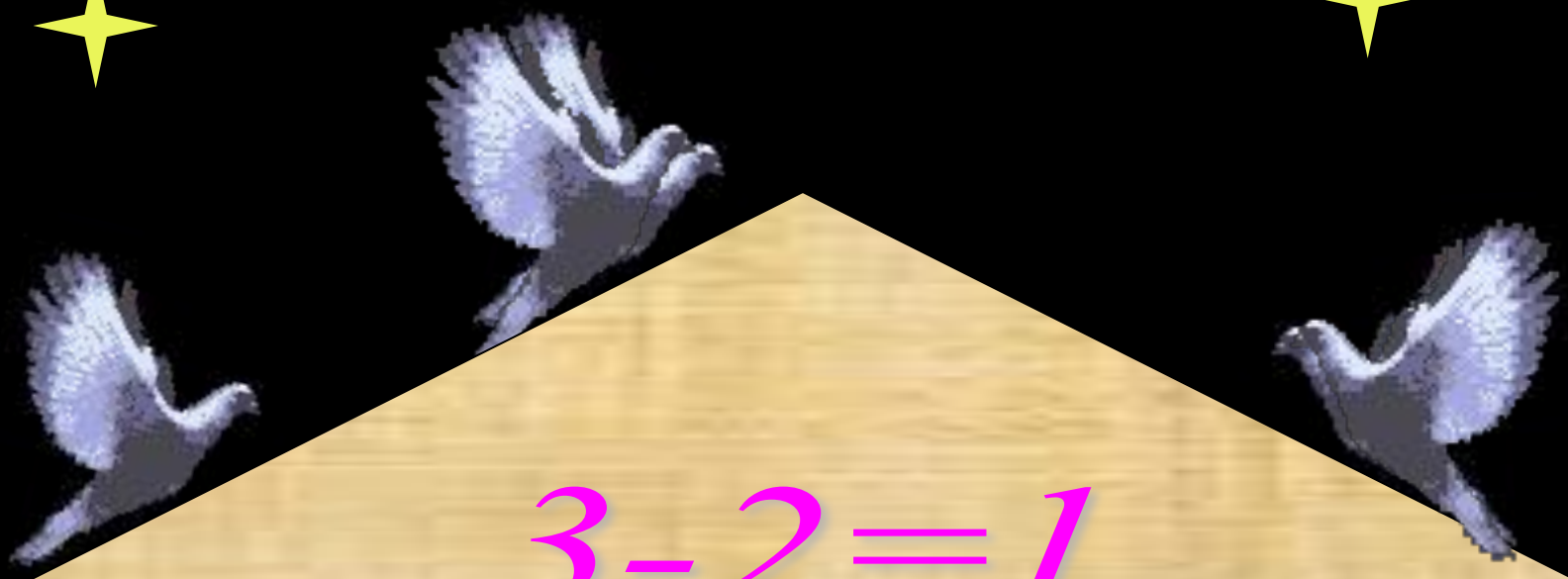

Три голубя белых на крыше сидели. Два голубя быстро потом улетели. Ну-ка, скажите мне поскорей, Сколько осталось сидеть голубей?

$3-2=1$

Три яблока из сада ежик принёс. Самое румяное белке подарил. С радостью подарок получила белка. Сосчитайте яблоки у ежа в гостях.

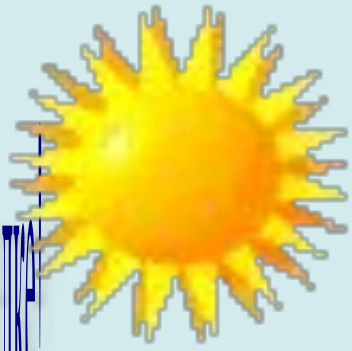

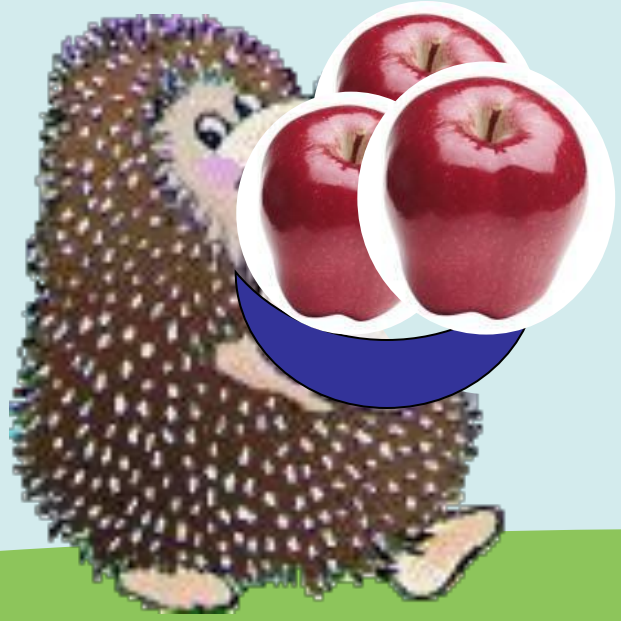

$$3 - 1 = 2$$

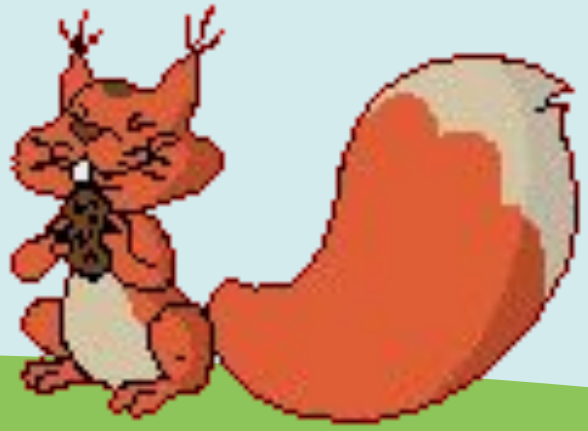

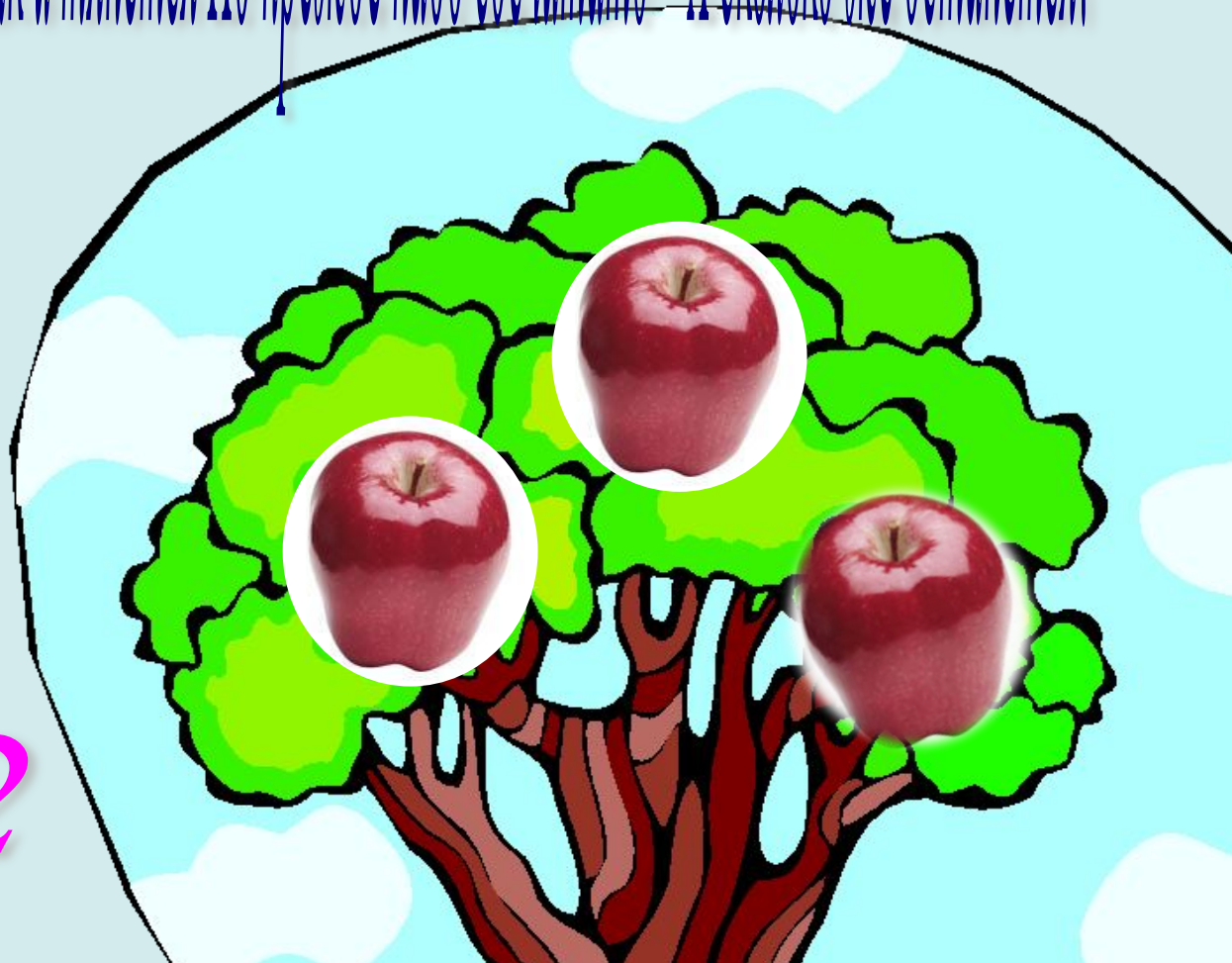

Три яблока. Одно сорвать ручонка так и тянется Но прежде надо сосчитать - А сколько же останется?

$3-1=2$

У кошки трое котят. Она лакомится молоком. В блюдцах два сладких куска пропала один. Вопрос сильнее: из-под лавки кто фанатом кошки. Он подарил котят на плоты и сбежал из дома.

Скажите-ка, ребятки, сколько котят в корзине сидят?

3-1=2

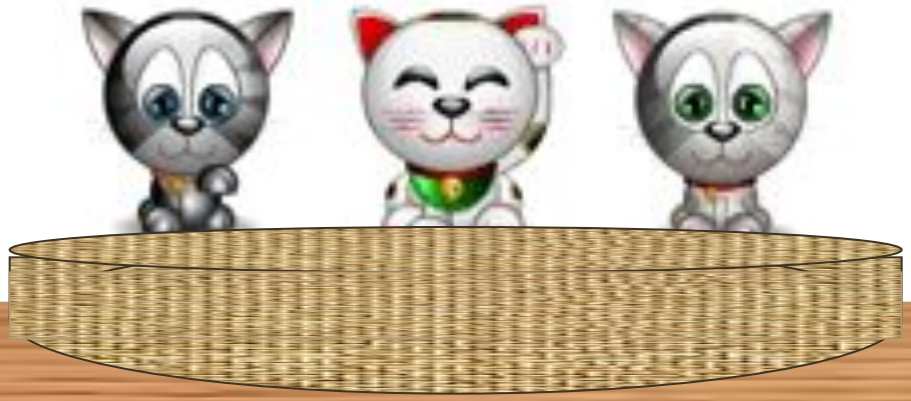

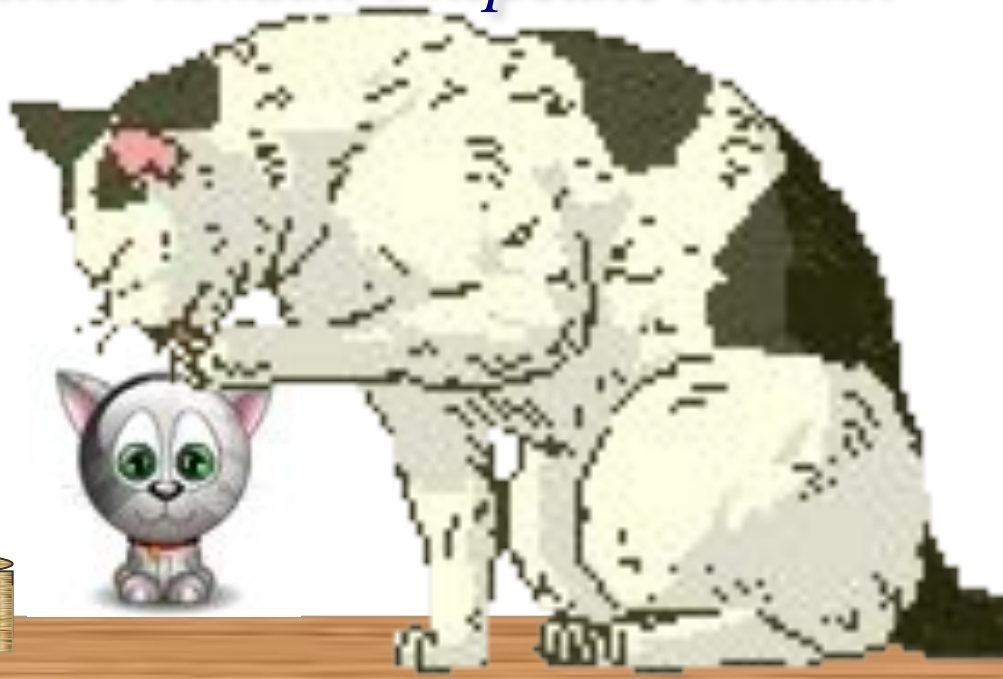

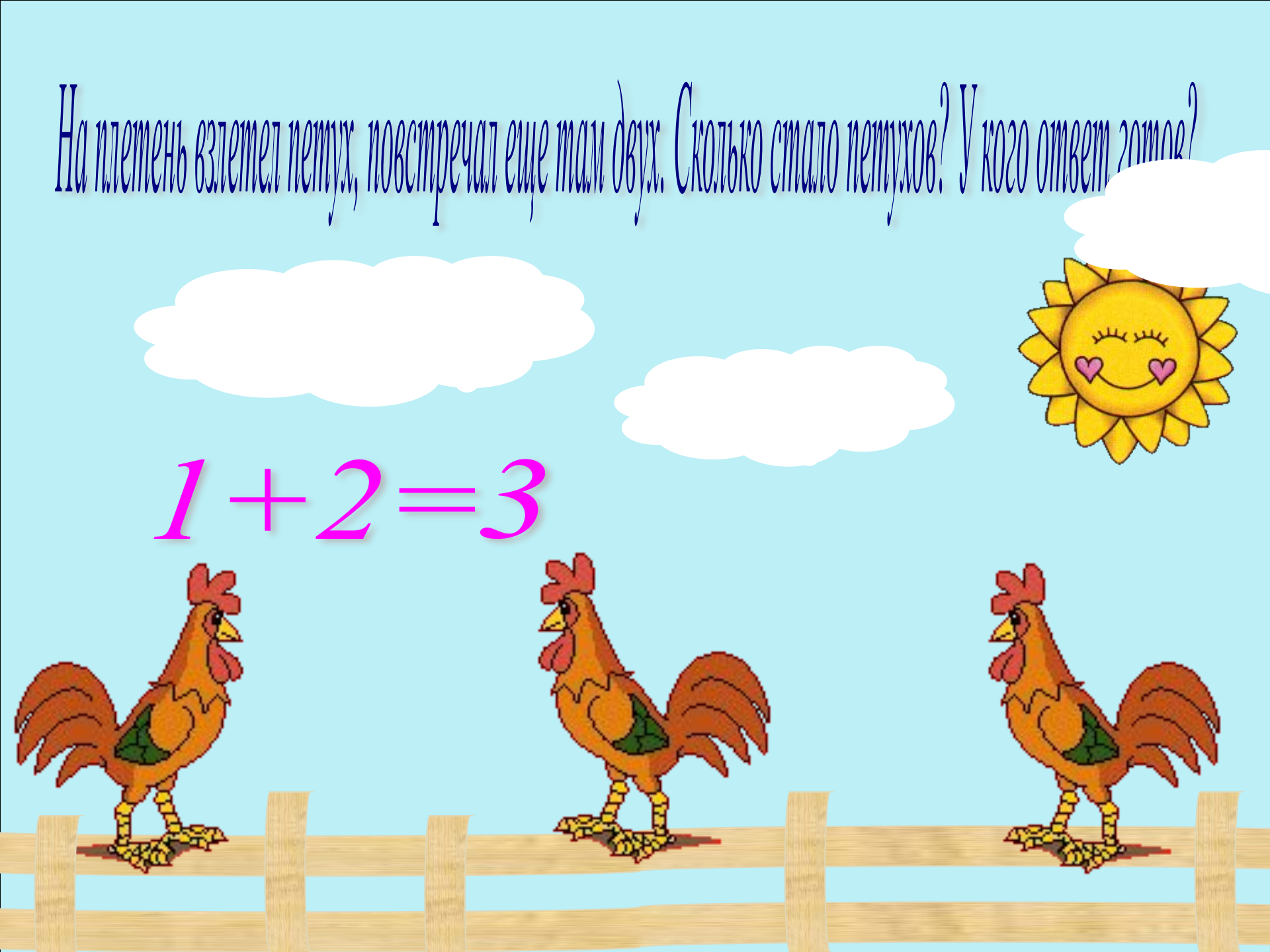

На плетень взлетел петух, повстречал еще там двух. Сколько стало петухов? У кого ответ готов?

$1+2=3$

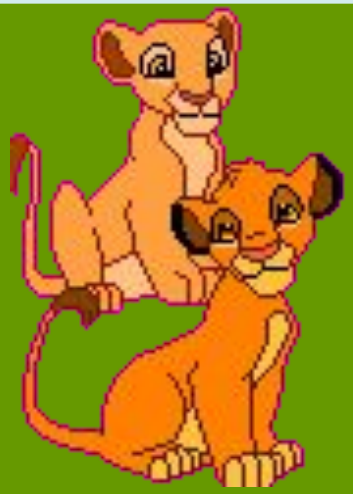

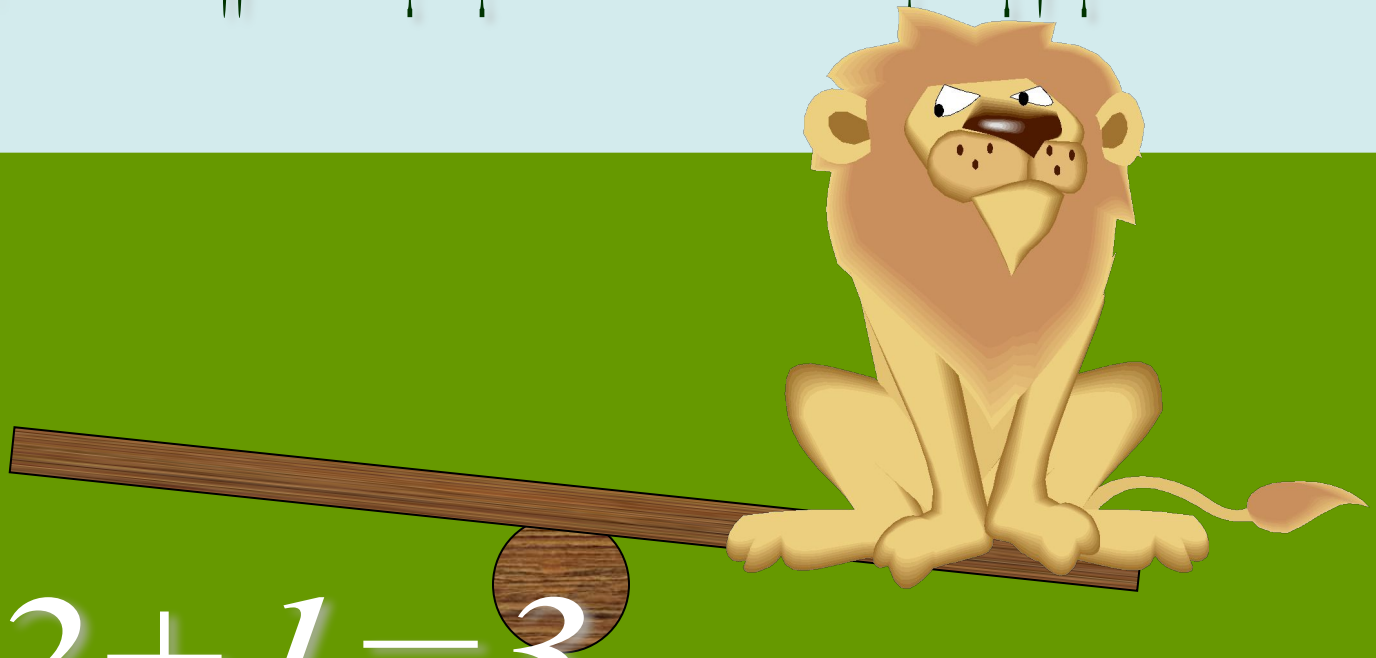

На качели три котенка в солнечный день сидят. Два котенка вместе весят столько, сколько один третий. Сколько котенков нужно посадить на другую сторону, чтобы качели уравновесились? Сколько было же котят в солнечный день?

$$2+1=3$$

В класс вошла Маринка, а за ней Аринка. А потом вошел Игнат. Сколько стало всех ребят?

$$1+1+1=3$$

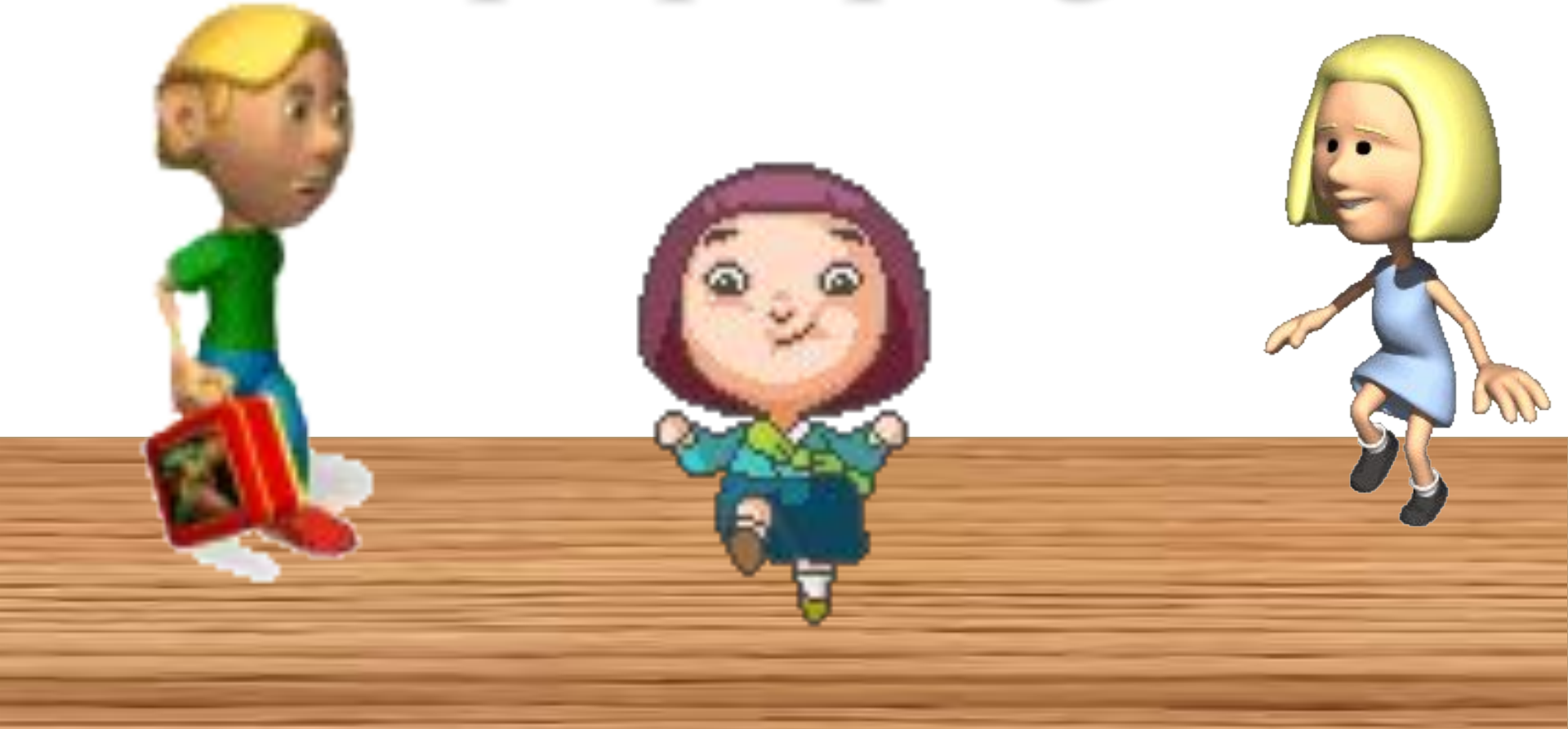

Сколько уже подрастили котяток, каждому хотелось быть первым. Котята разбежались в стороны, лежали кошку караулили. Спрятались еще утрех, не спеша крадутся к утрех. Поросенок непослушным себя жалуется грязных грушек.

Сколько было непослушных?

$$1+1+1=3$$

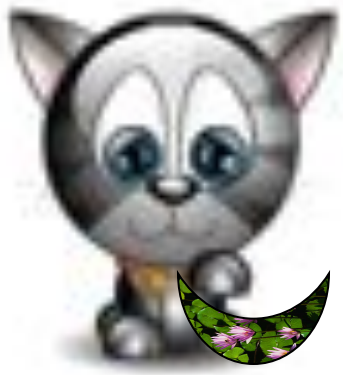

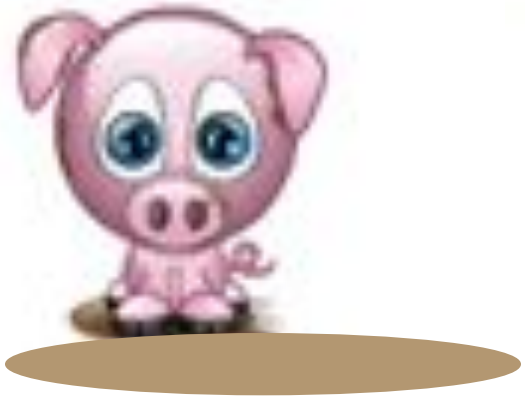

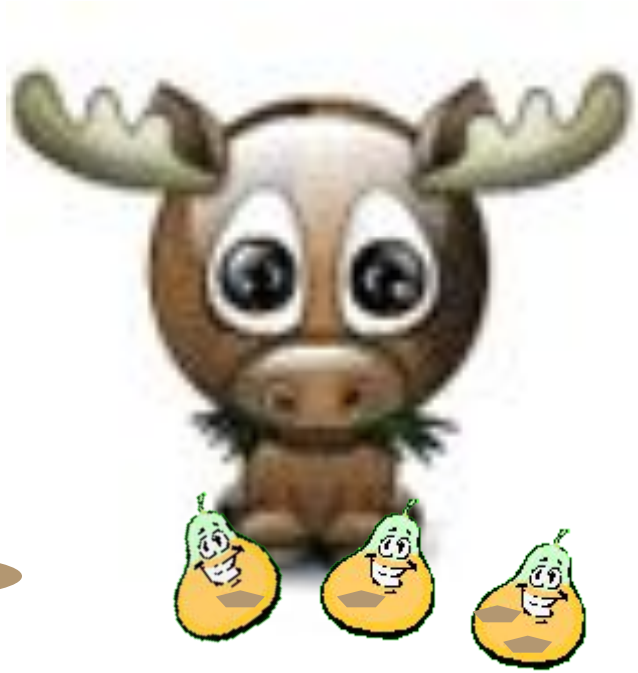

четыре

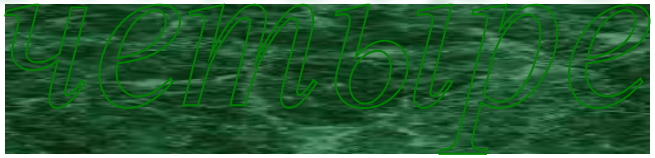

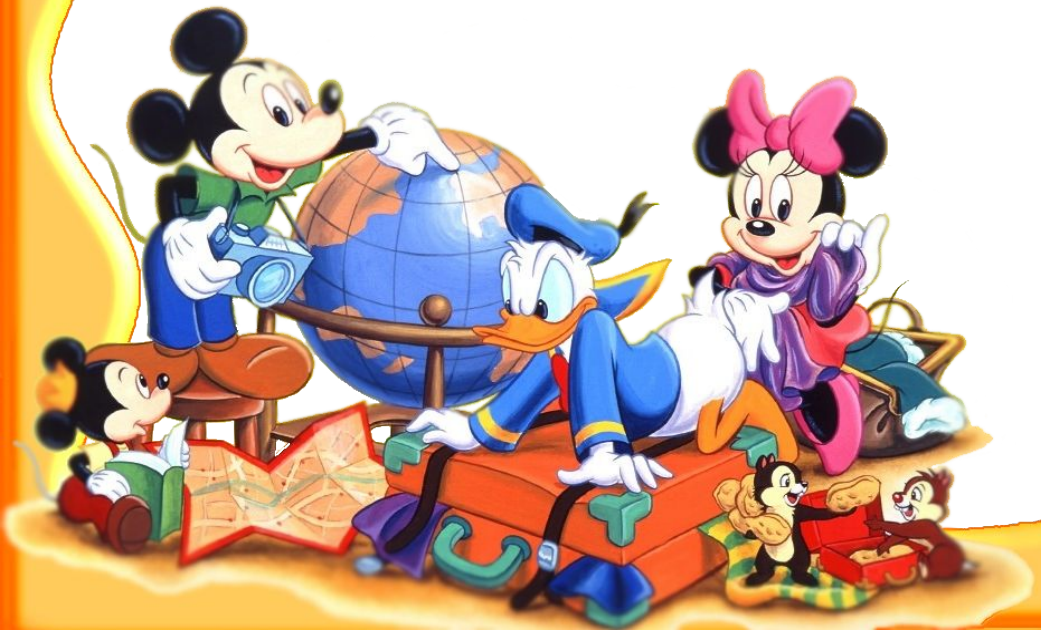

Через поле по прямой шел баран-наводчик. Трех овечек за собою вел он важно к водопою. Сколько вместе их? Считайте! Ответ быстро назовите!

$$1+3=4$$

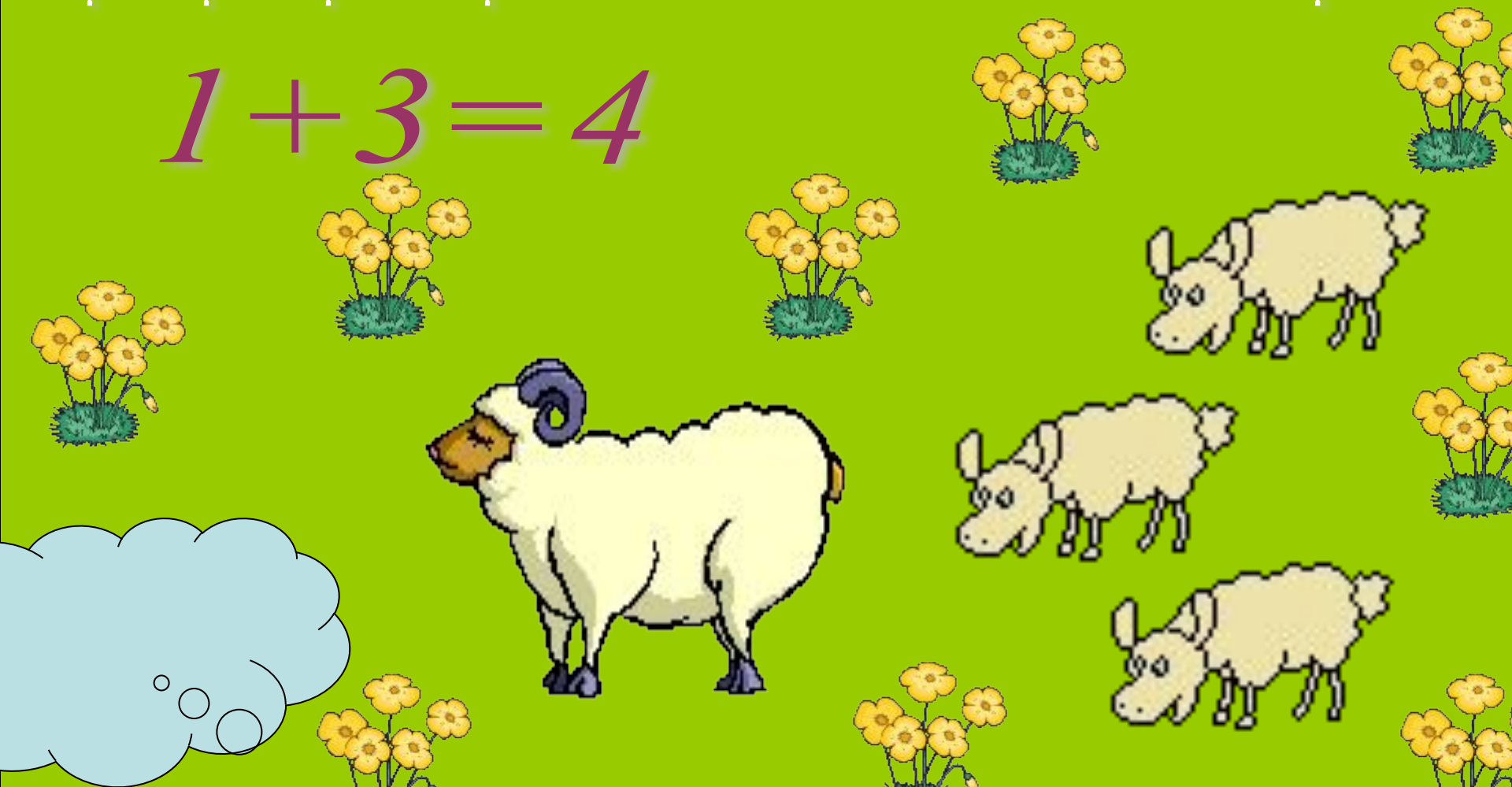

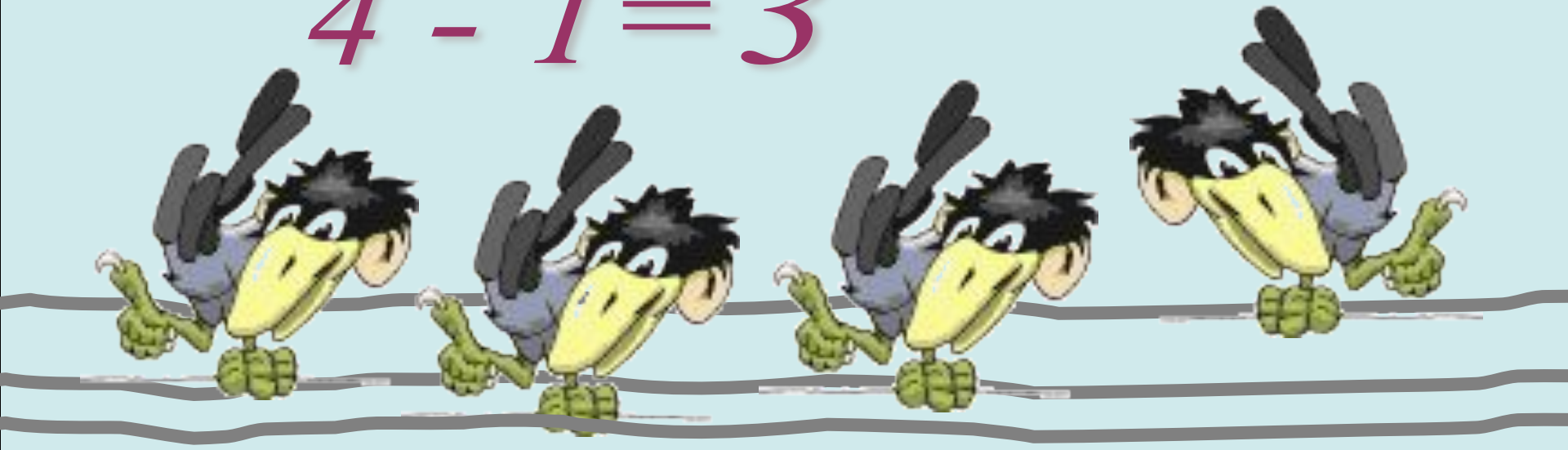

Четыре сороки пришли на уроки. Одна из сорок не знала урок. Сколько прилежно трудилось сорок?

$4 - 1 = 3$

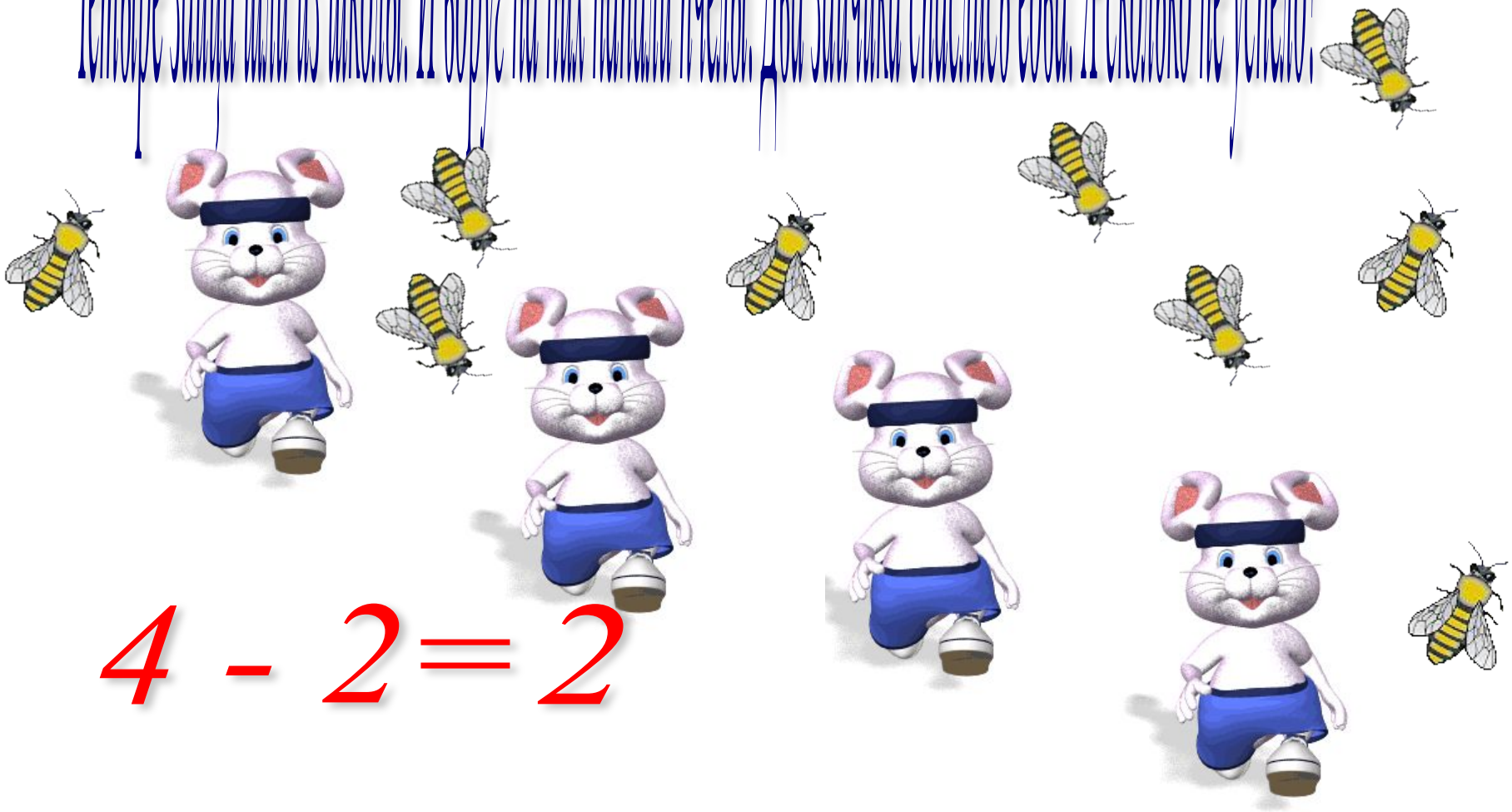

Четыре зайца шли из школы. И вдруг на них напали пчелы. Два зайчика спаслись сами. А сколько не успело?

$4 - 2 = 2$

Под кустами, у реки жили майские жуки. Дочка, сын, отец и мать. Кто успел их сосчитать?

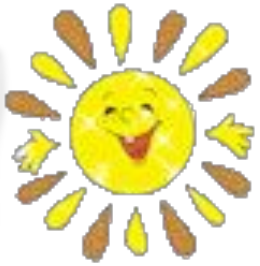

$1+1+1+1=4$

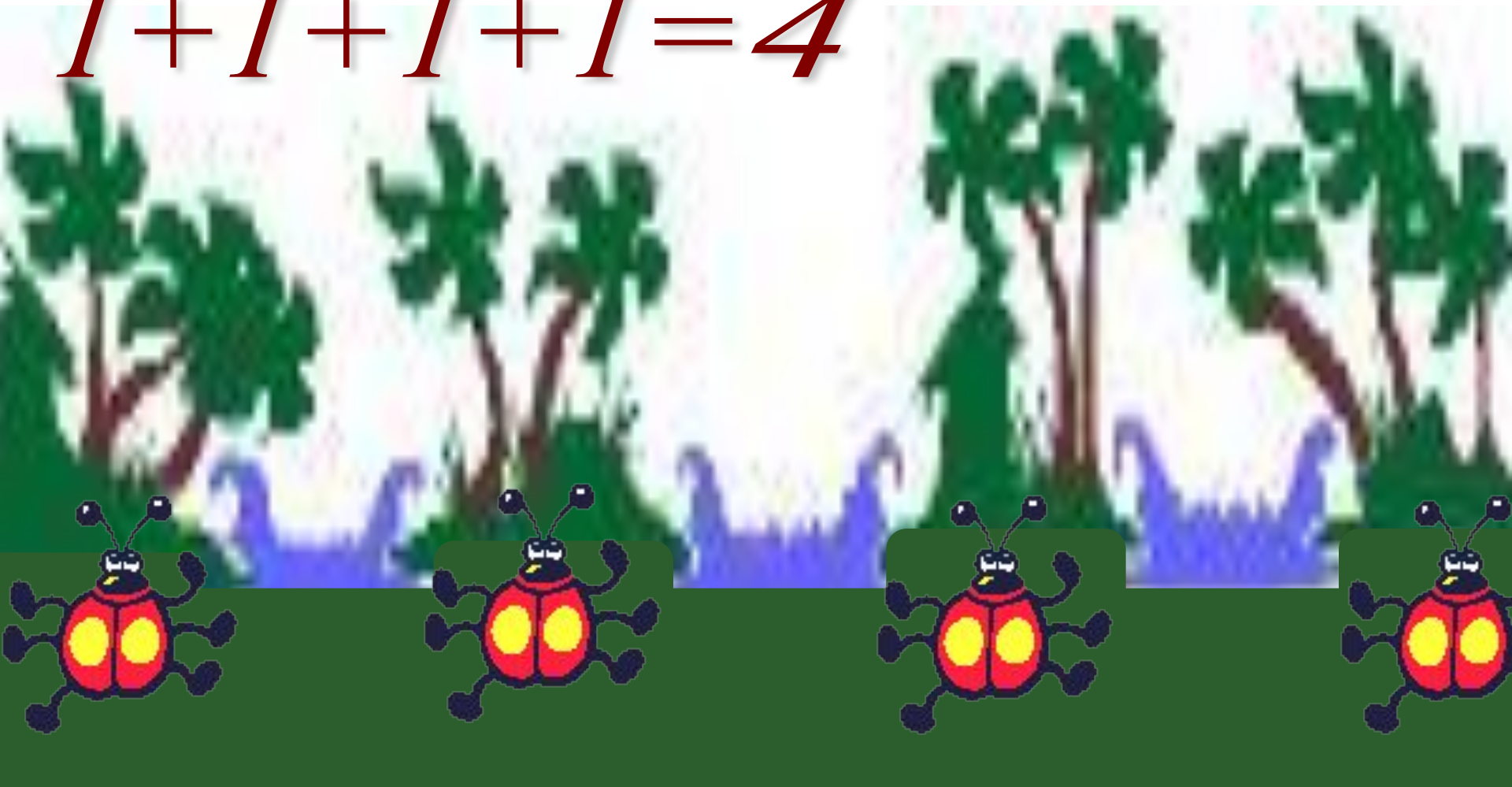

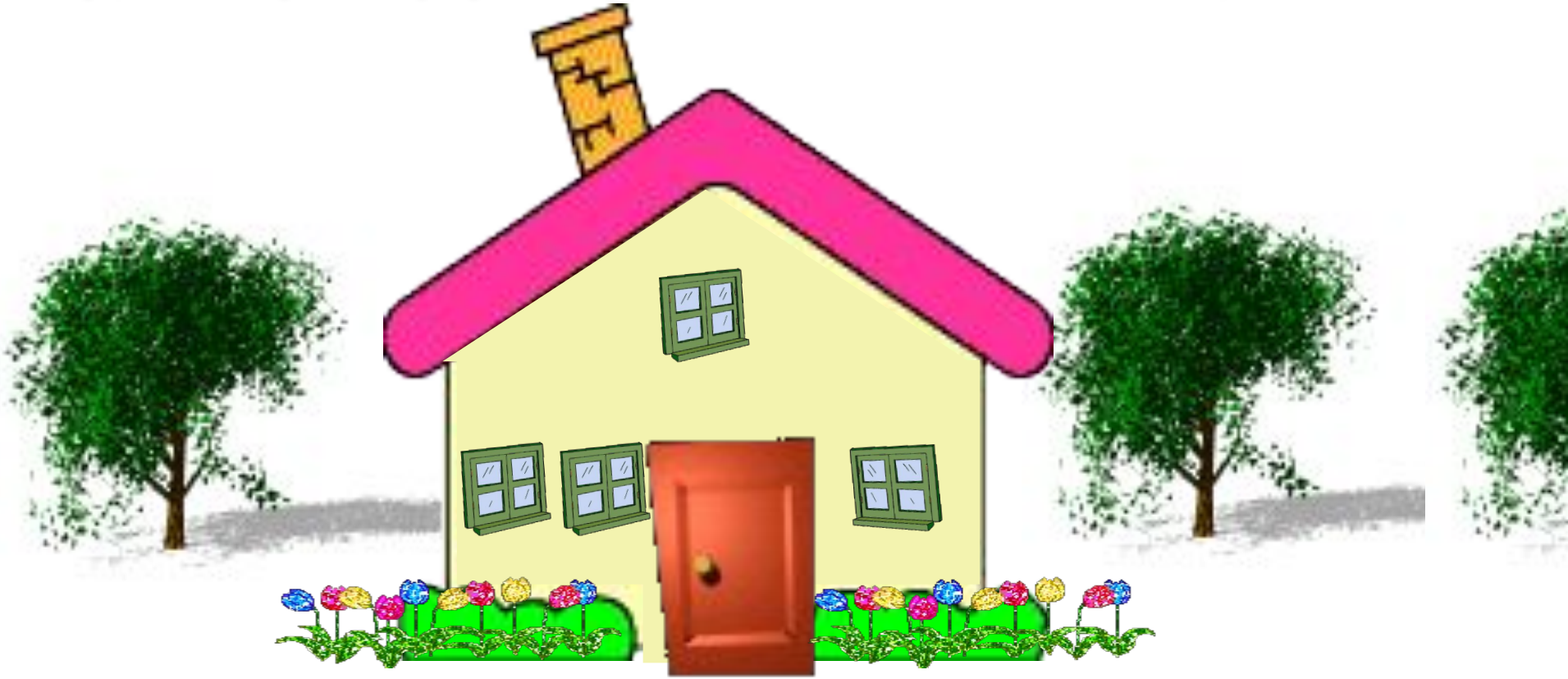

Я рисую домик. Три окошка, дверь с крылечком. Нужно еще окно, чтобы не было темно. Посчитаем окошки в домике? Сколько

$3 + 1 = 4$

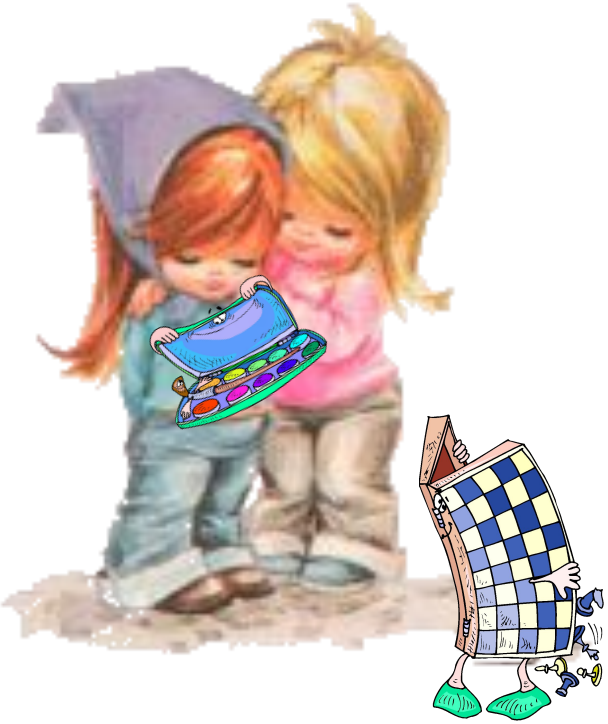

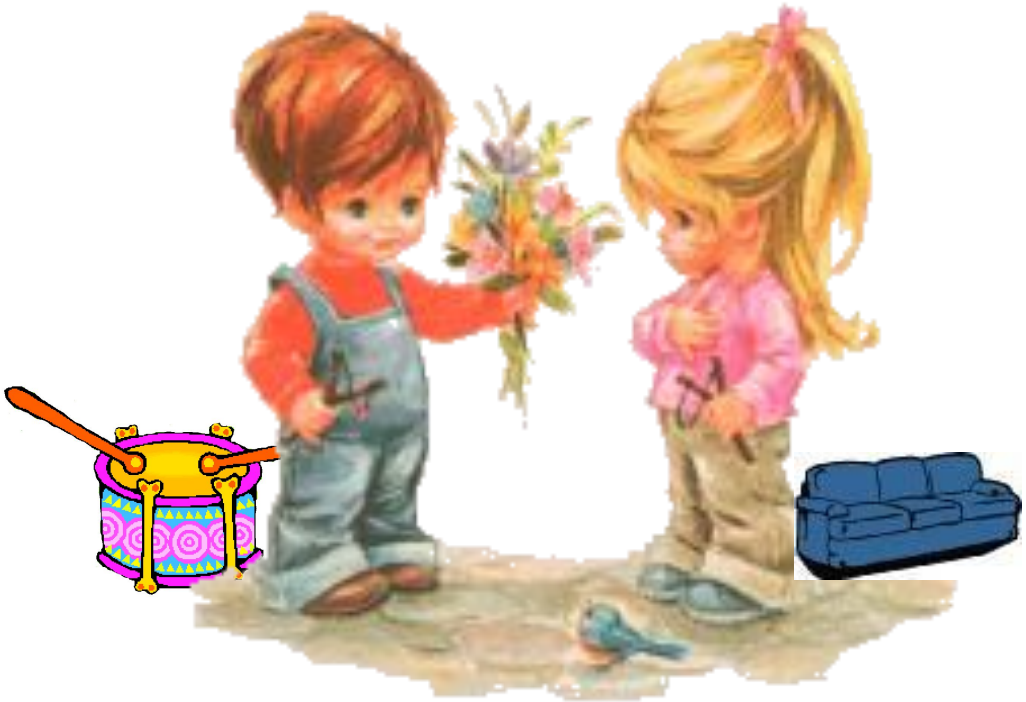

Мать игрушки принесла и ребятам раздала. Подарила Маше шашки, а Танюше - краски, Сыну Ване - барабан, дочке Милочке - диван.

$1+1+1+1=4$

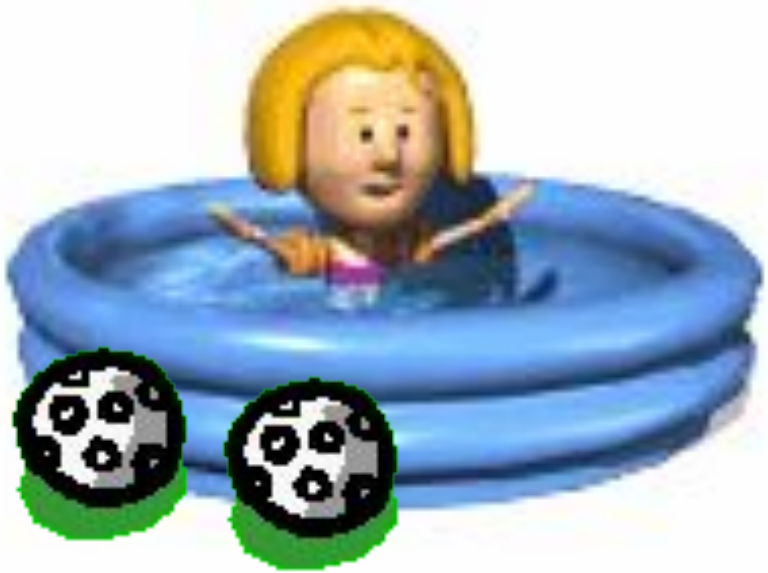

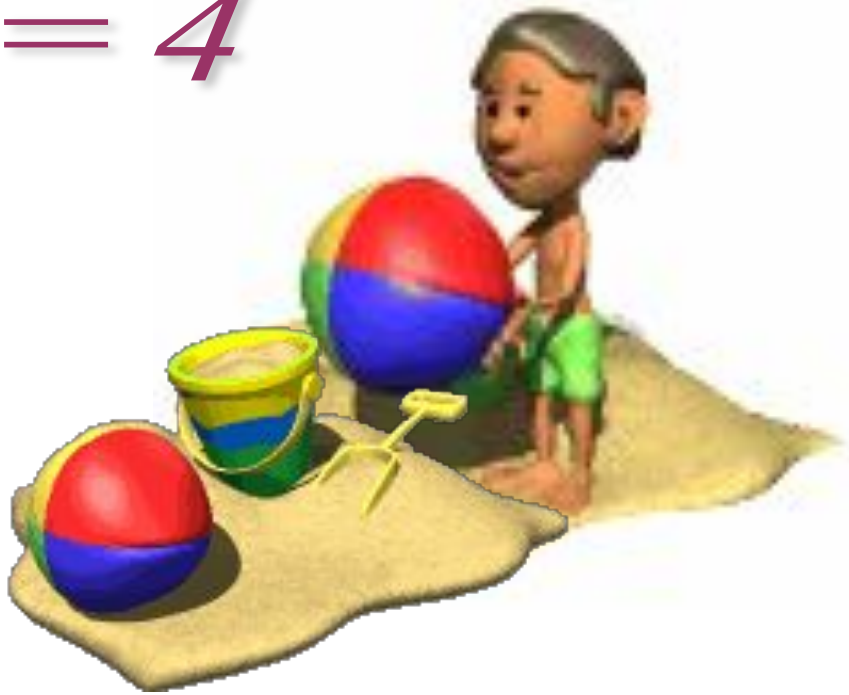

Два мяча у Ани, два мяча у Вани. Два мяча да два, малыш! Сколько их, сообразишь?

$$2+2=4$$

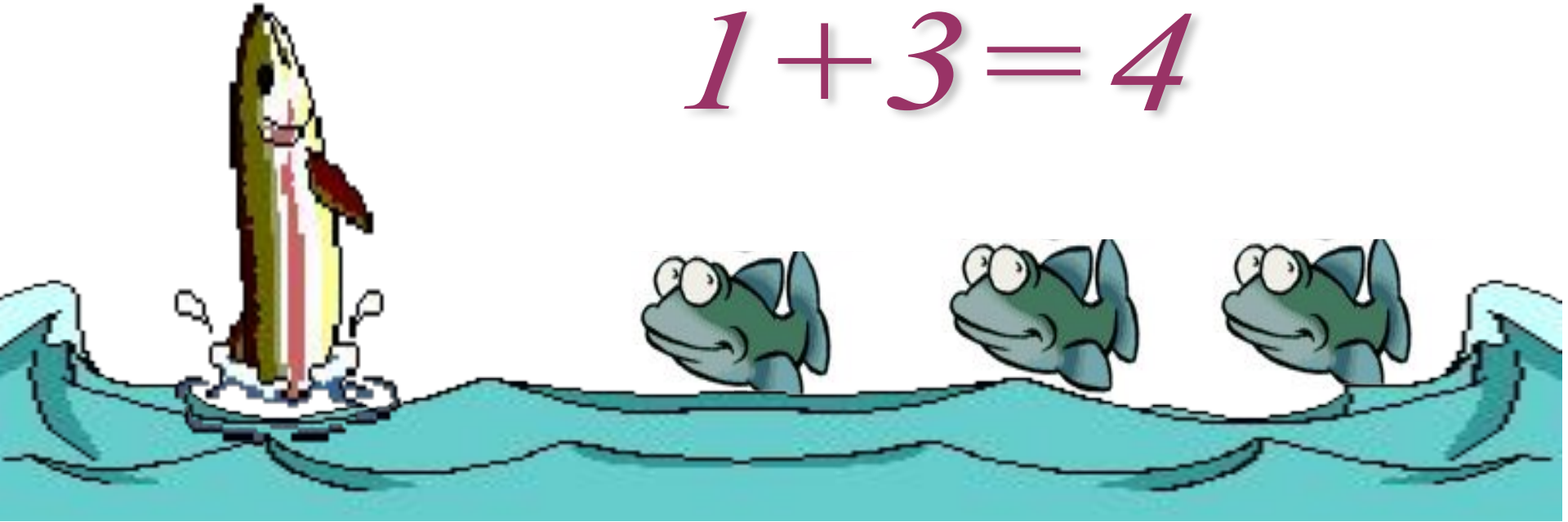

Щучка в озере жила. Червячка с крючка сняла. Некоторых щурят нашла, Прозвала щурят сушей. Говорит всем сушей: - Ну и щурята хорошие!

$$1+3=4$$

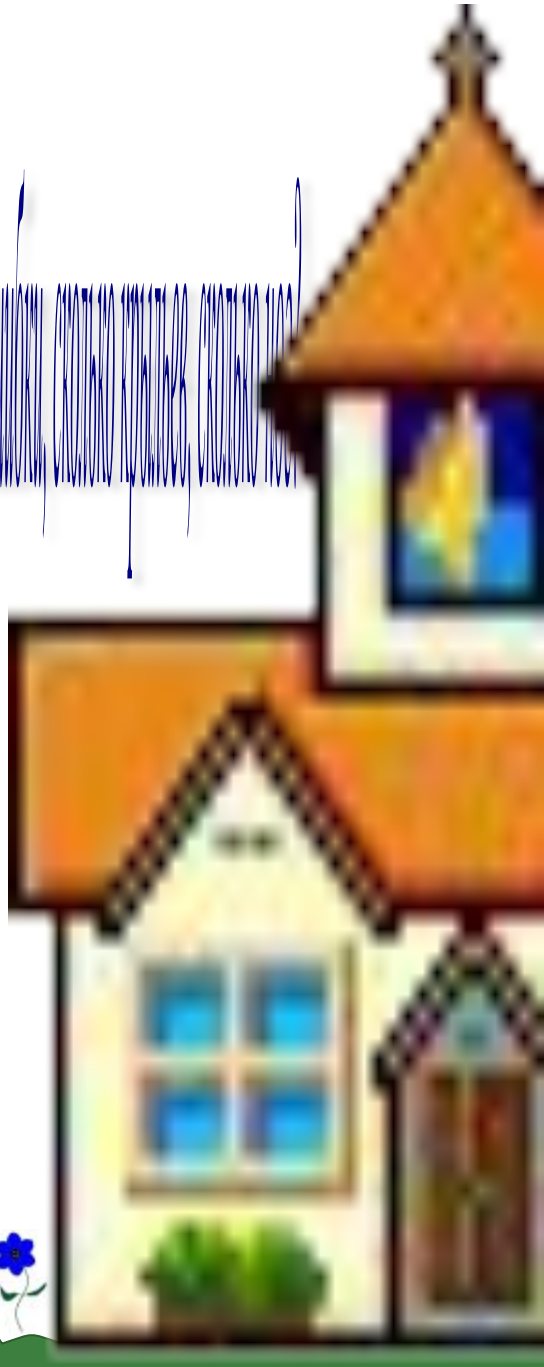

Вышли с уголочка, сошлись два друга из угла. Получилось сложить две ноги и два хвоста. Вышли сразу на пруд. Посчитали в чем дело. Оказалось - ни без ошибки, сколько друзьев, столько ног!

$$2+2=4$$

Ехали две мачки по полю две мачки, В каждой по две кошки и по две собачки. Сколько было мачек, кошек и собачек?

$1+1=2$

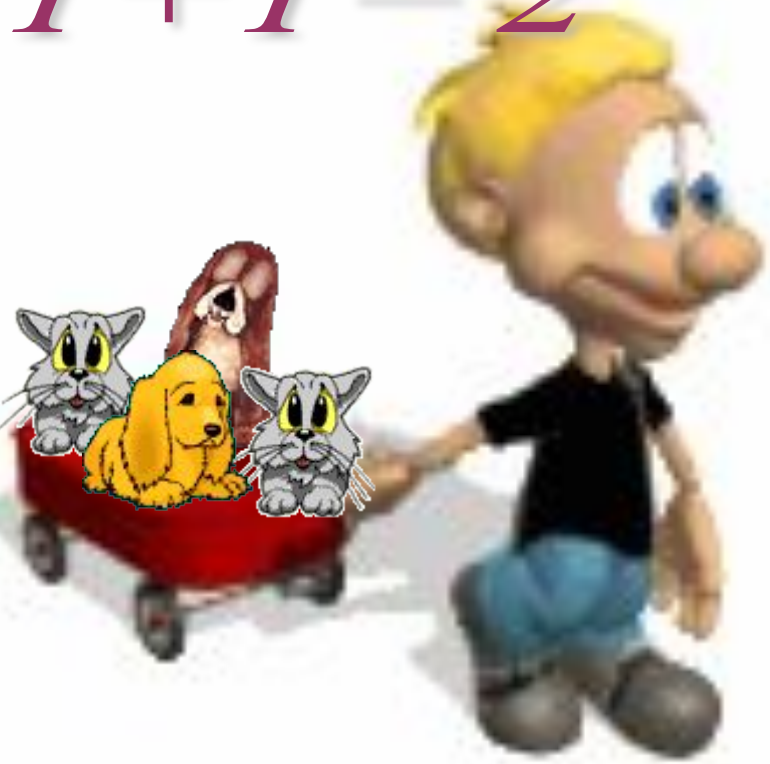

$2+2=4$

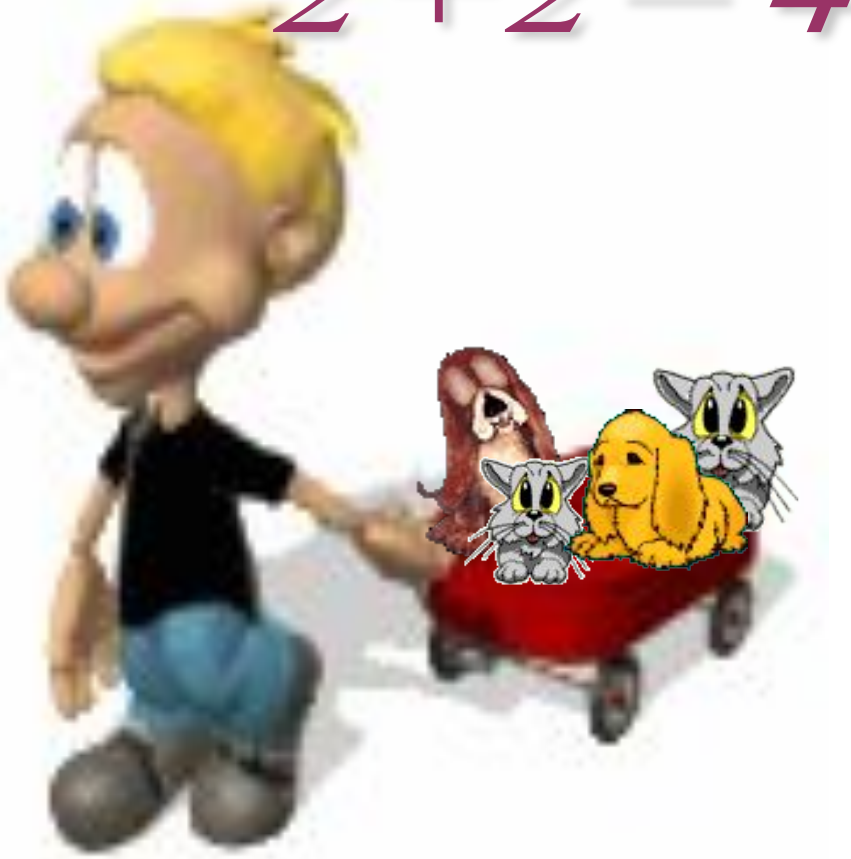

Ну-ка, сколько здесь ребят На горе катается? Трое в саночках сидят, Один дожидается.

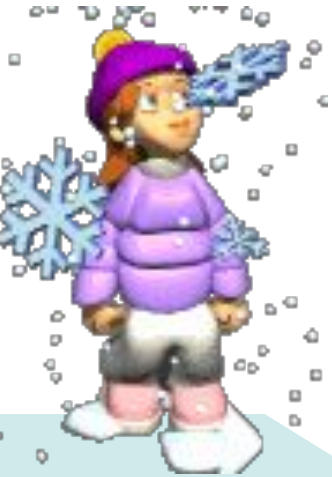

$$3+1=4$$

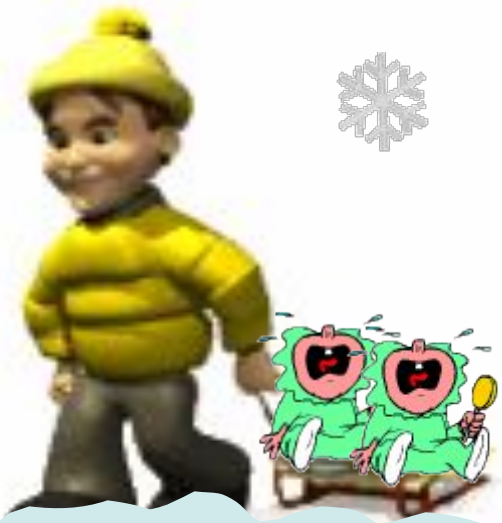

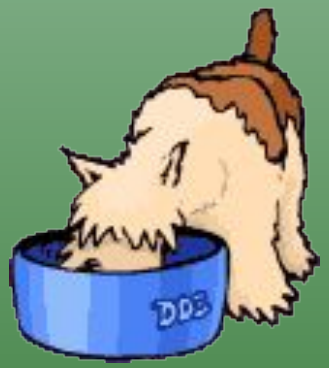

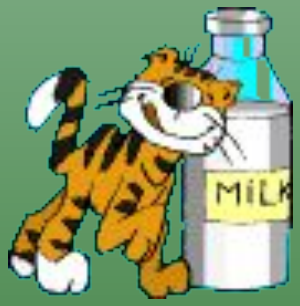

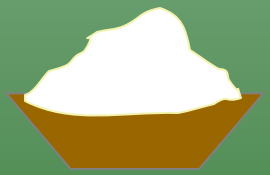

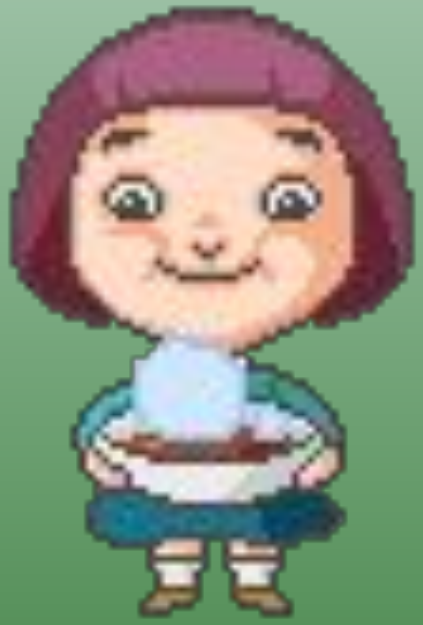

Дети каждому обед: Собачке - в миске, в бумажечке - киске. Курочке - зерушке - пшена в черепушке. А Машенке - в тарелке, в сметанке на в молоке.

$$1+1+1+1=4$$

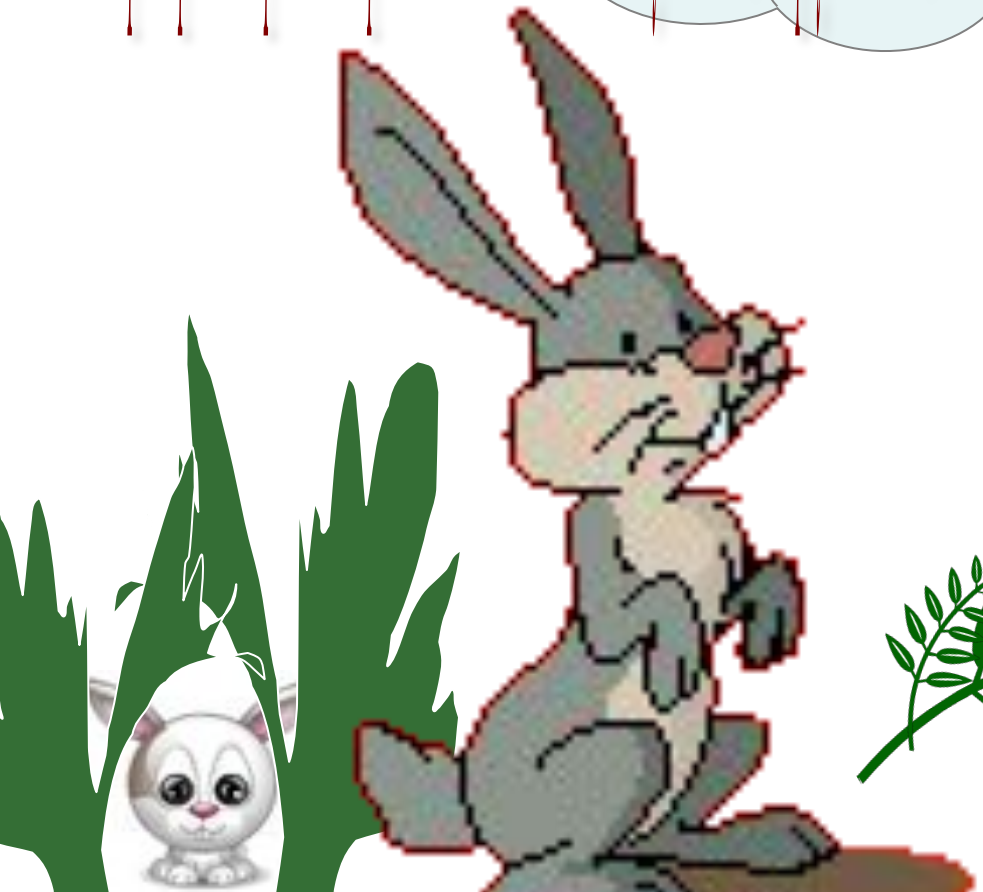

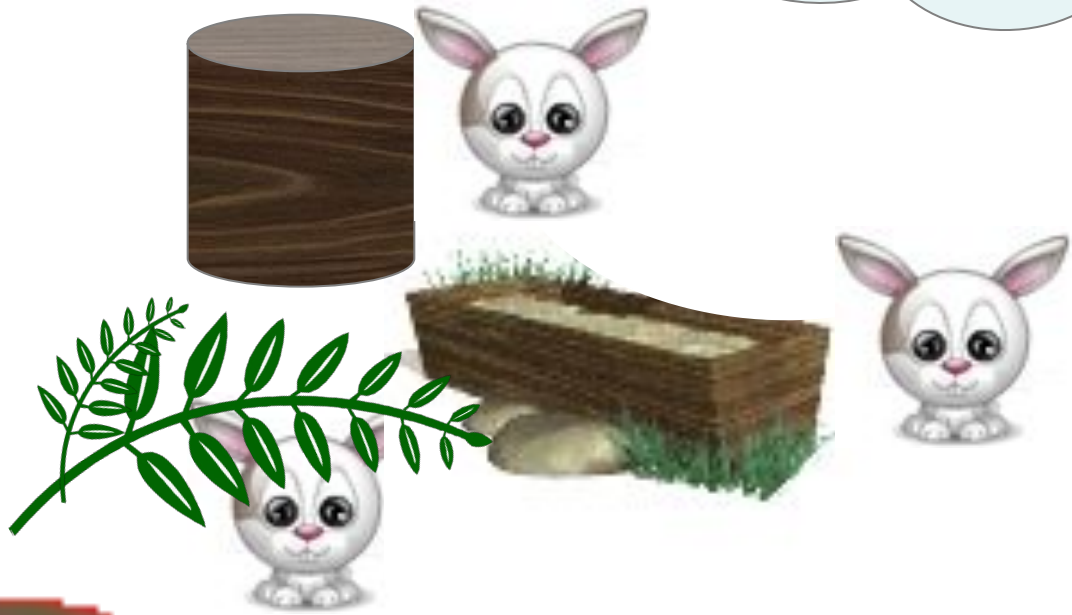

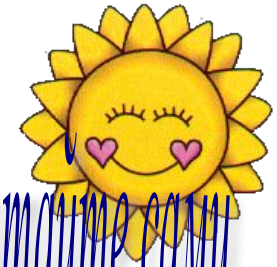

Ничего подобного! Лучшие кролики бывают только в сказках. Вот тебе, к примеру, пример. Как ты думаешь, сколько будет?

$$1+1+1+1=4$$

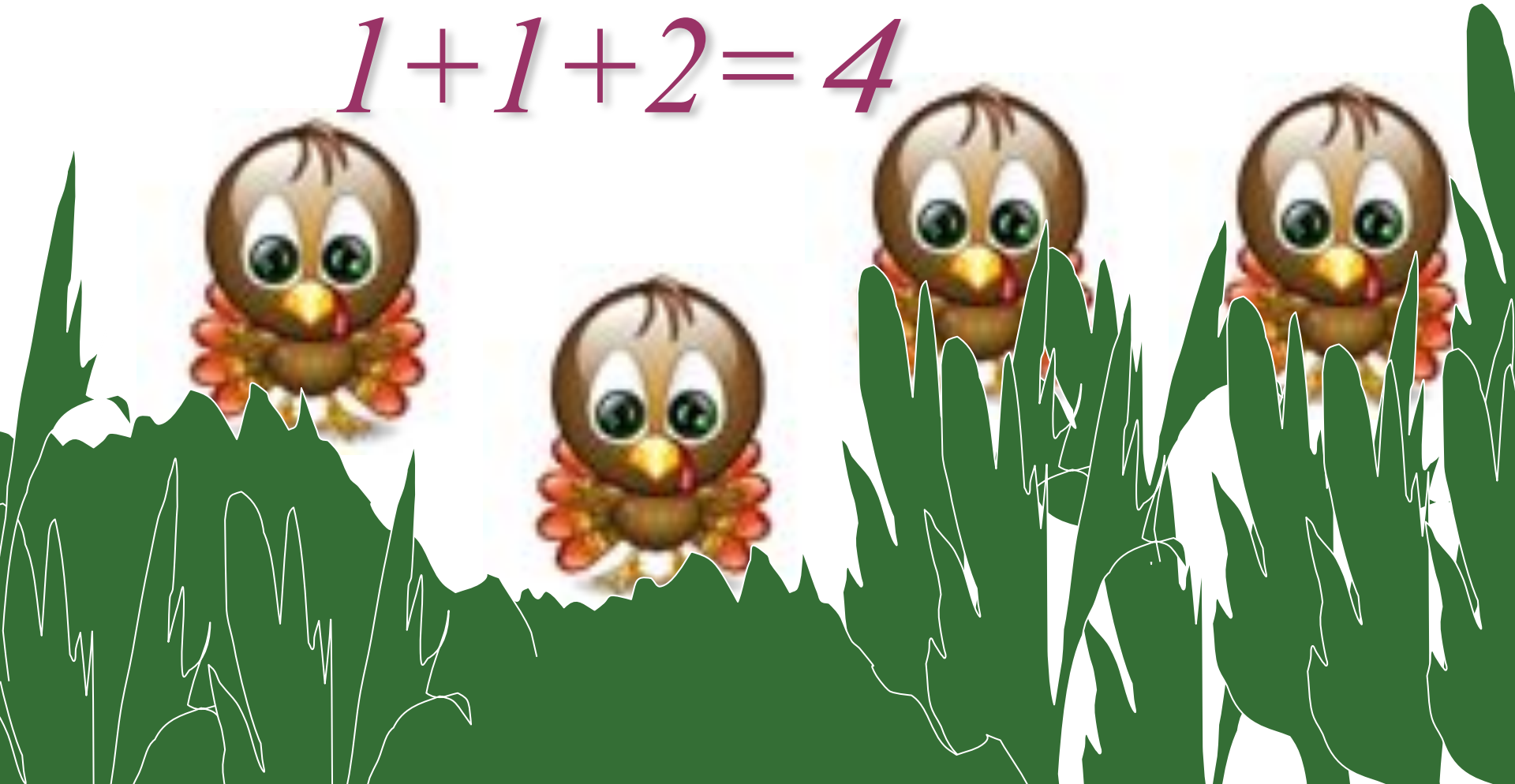

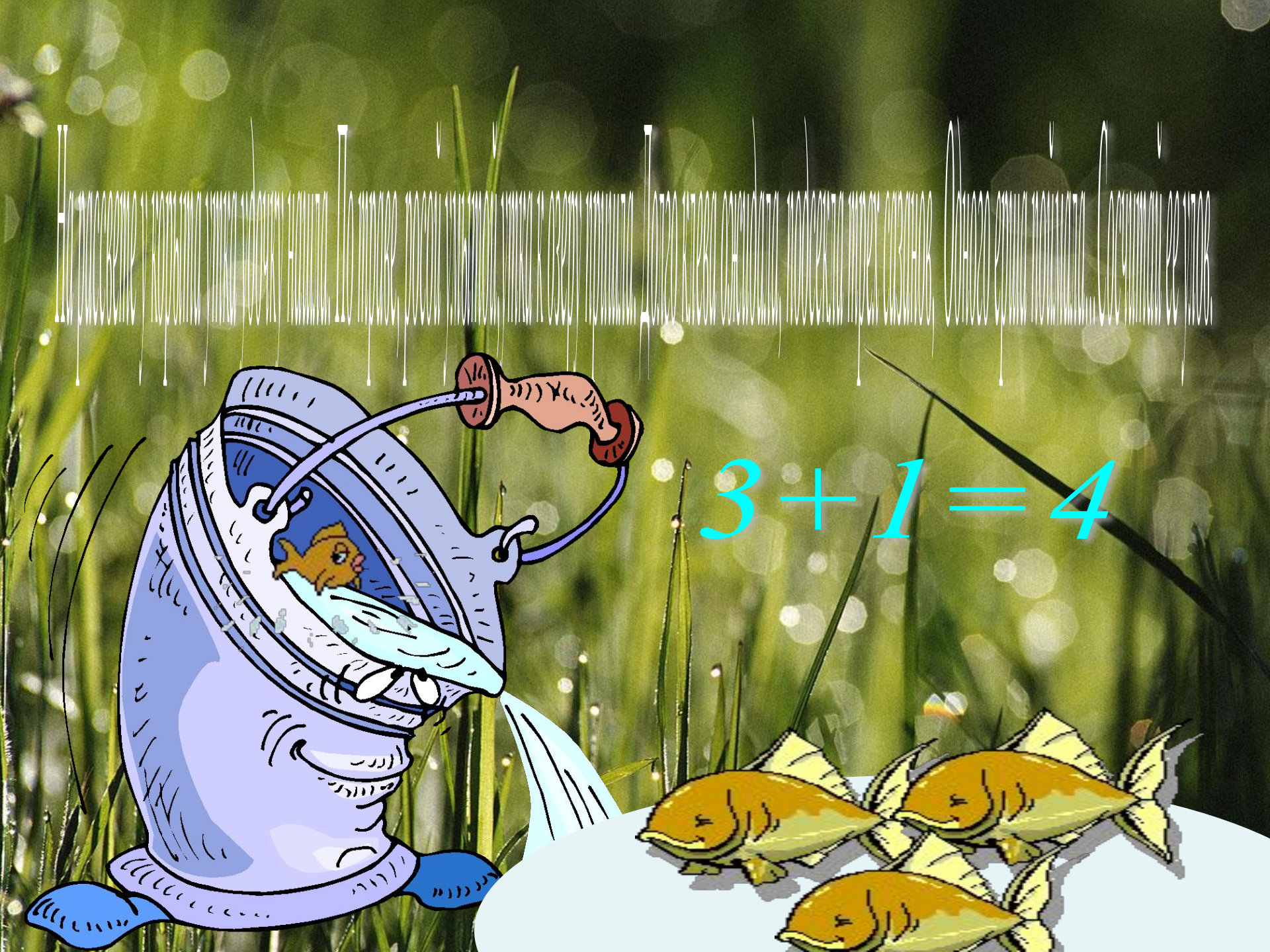

В садике гулял павлин, подошел еще один. Два павлина за кустами. А всего? Считайте сами.

$$1+1+2=4$$

3+1=4

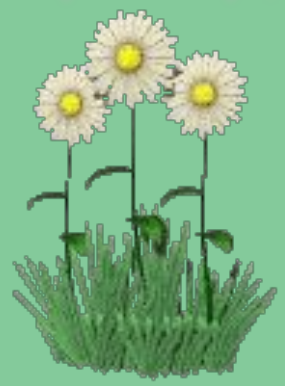

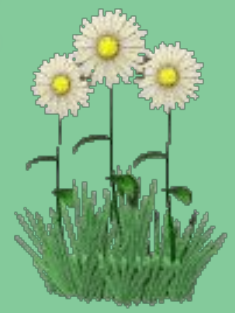

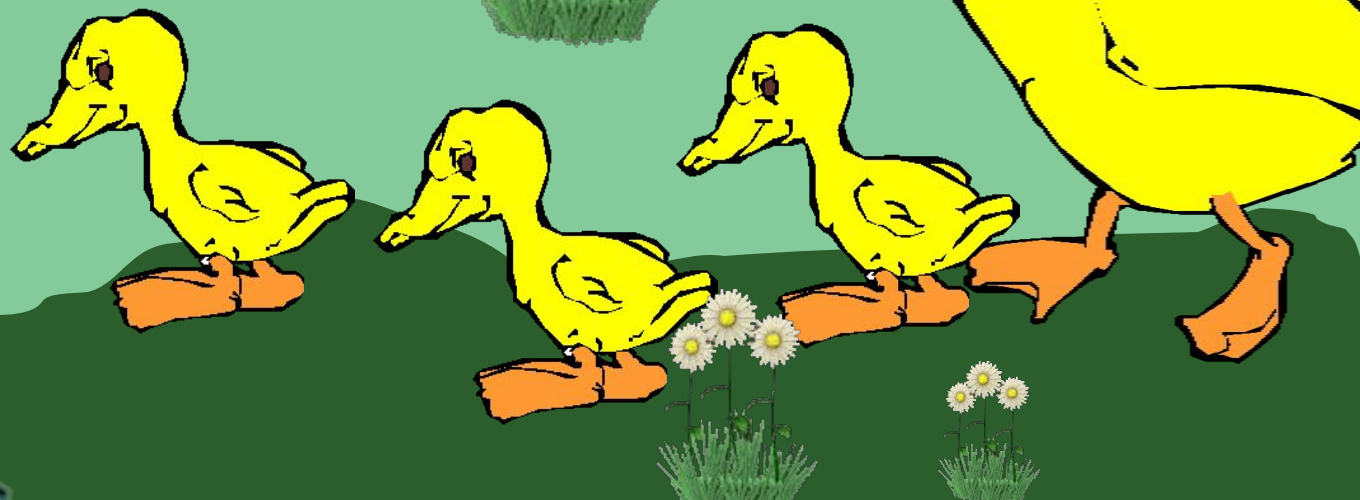

К реке бежали утрое утята. Семьей своей все гордиться хотят. Утёнок - лишь за ними спешит. Сколько их вместе? Скорее скажи.

$$3+1=4$$

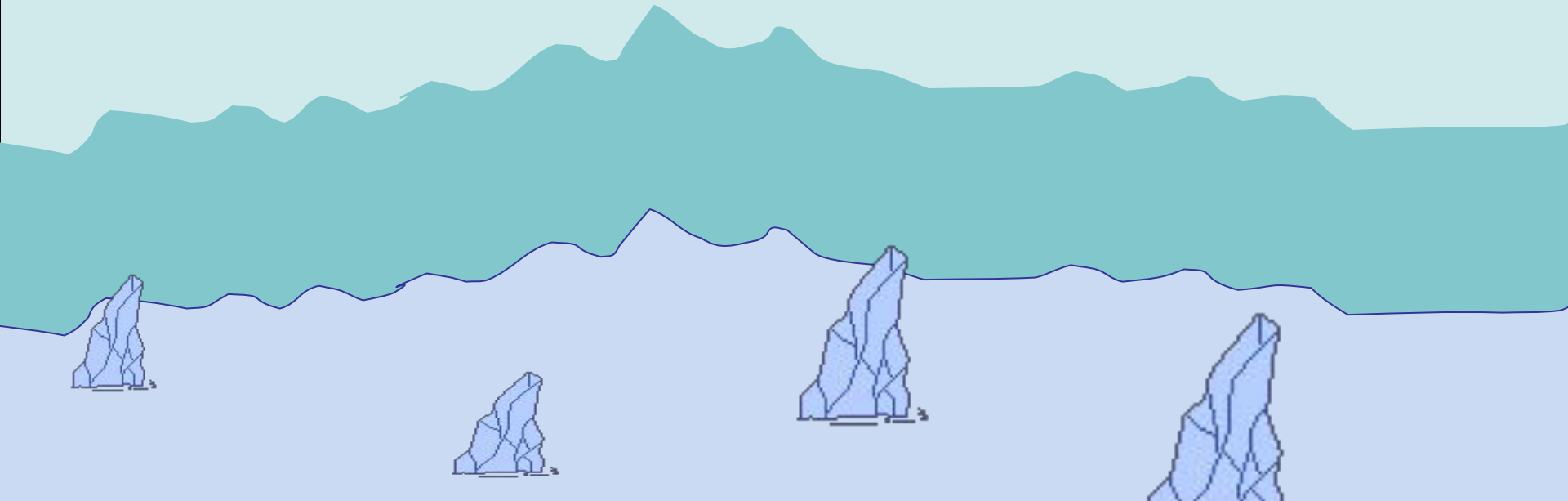

Два пингвина в черных фраках Спорят целый день. Обидно Им один решить не может: Два он два. Кто им поможет?

$$2+2=4$$

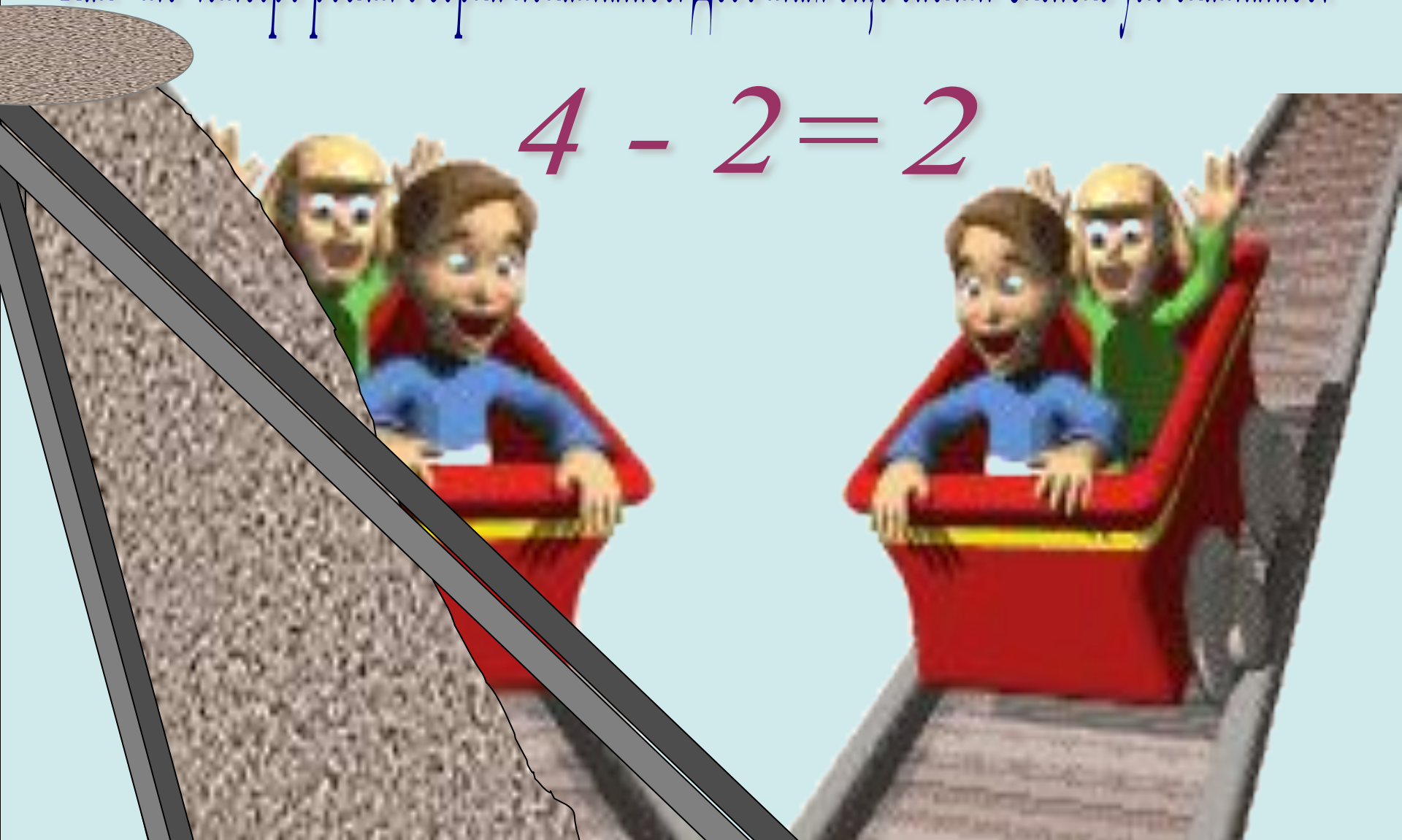

Как - то четверо ребят с горки покатились. Двое там еще сидят. Сколько уж скатились?

$4 - 2 = 2$

Дом большой на опушке стоит. Дом большой на опушке стоит. Дом большой на опушке стоит.

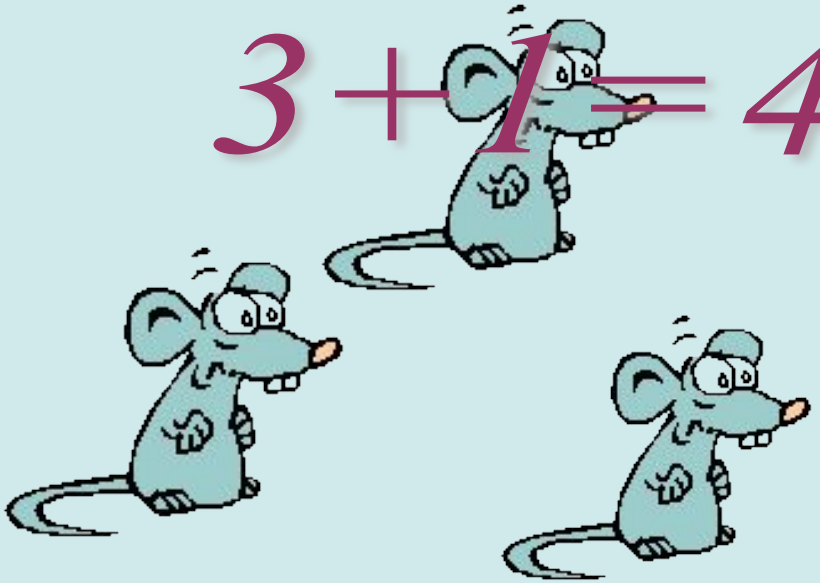

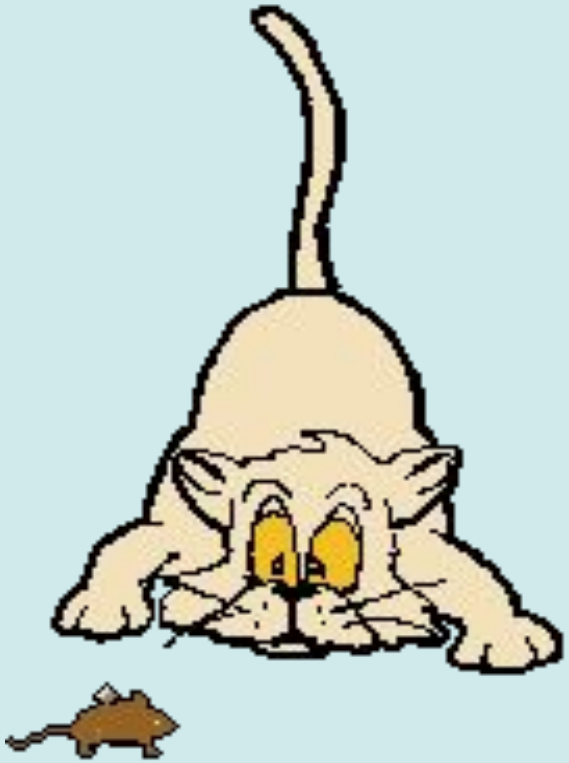

Мурка, кошка-мышеловка, сидела перед мышиной норкой. И сейчас к норке подкрадывалась. Цап! Еще одна попалась. Вот так Мурка! Сколько ей удалось поймать мышек?

$3 + 1 = 4$

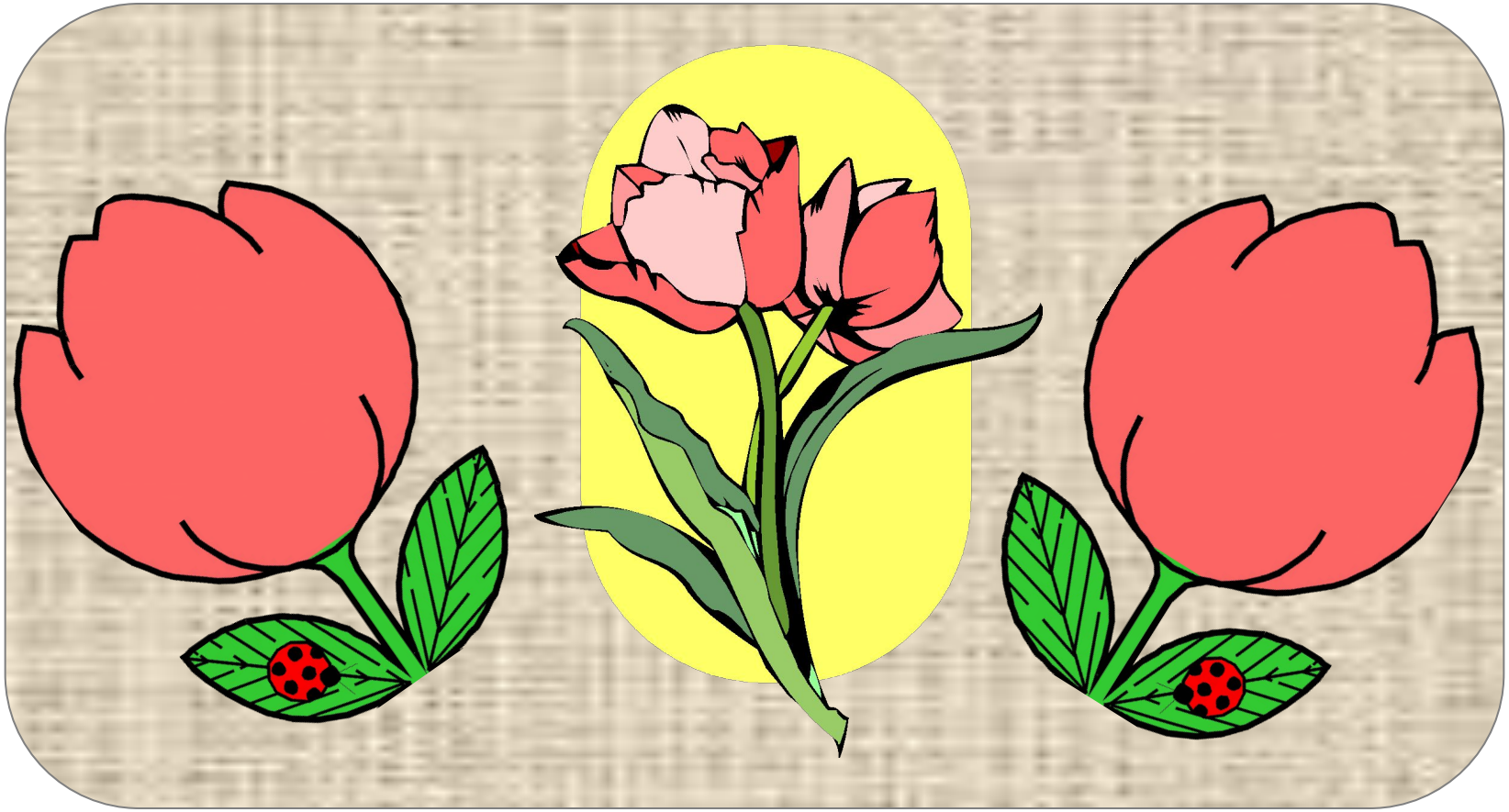

Красиво вышила Татьяна две лилии и два тюльпана. Какие чудные цветы! А сколько их, нам сосчитать ты!

2 + 2 = 4

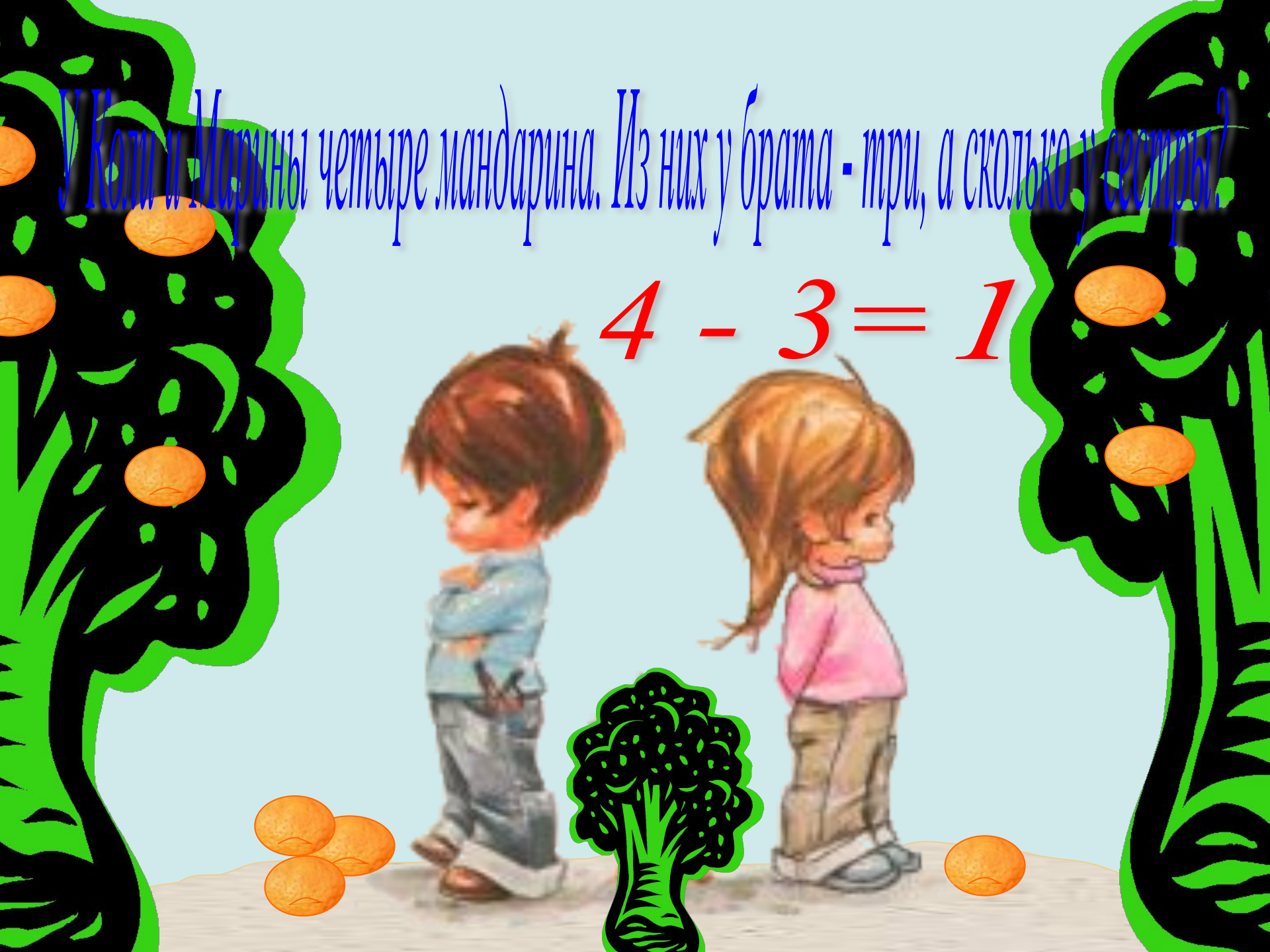

У Коли и Марины четыре мандарина. Из них у брата - три, а сколько у сестры?

$4 - 3 = 1$

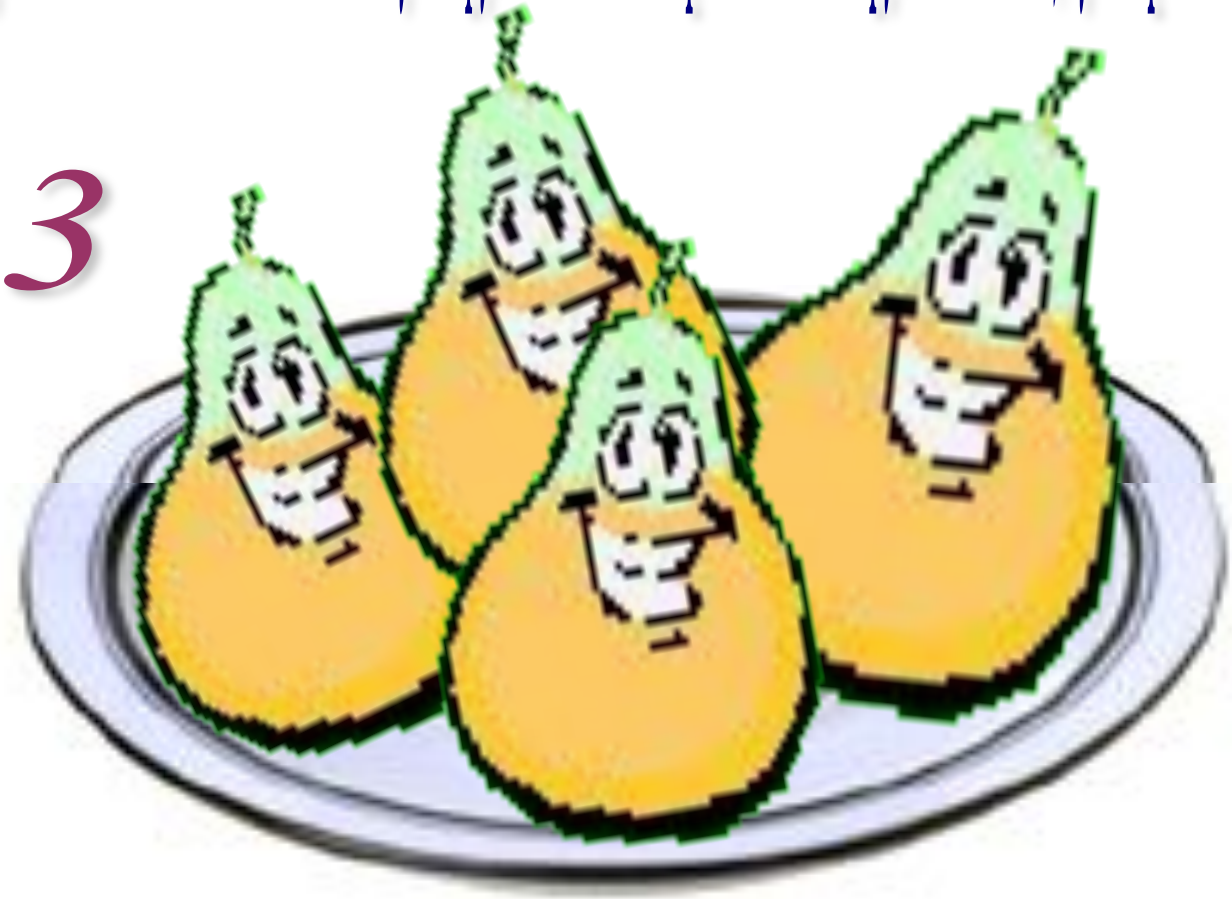

На блюдце у Андрюши четыре жёлтых груши. Есть мальчик захотел, одну из груш он съел. Теперь считайте груши на блюдце у Андрюши.

$4 - 1 = 3$

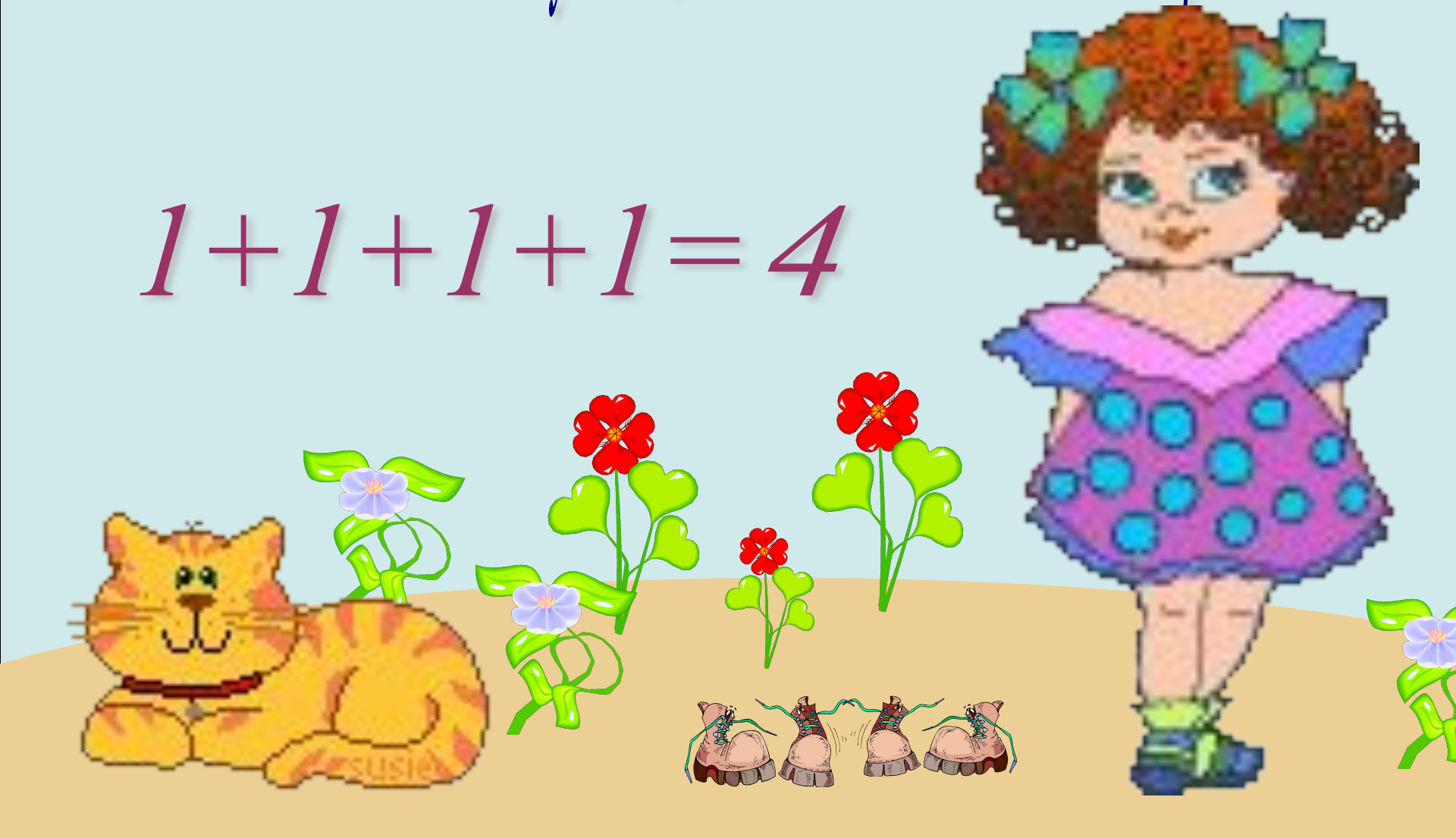

Сколько ботинок Оля купила, Чтоб кошка лапок не промочила?

$1+1+1+1=4$

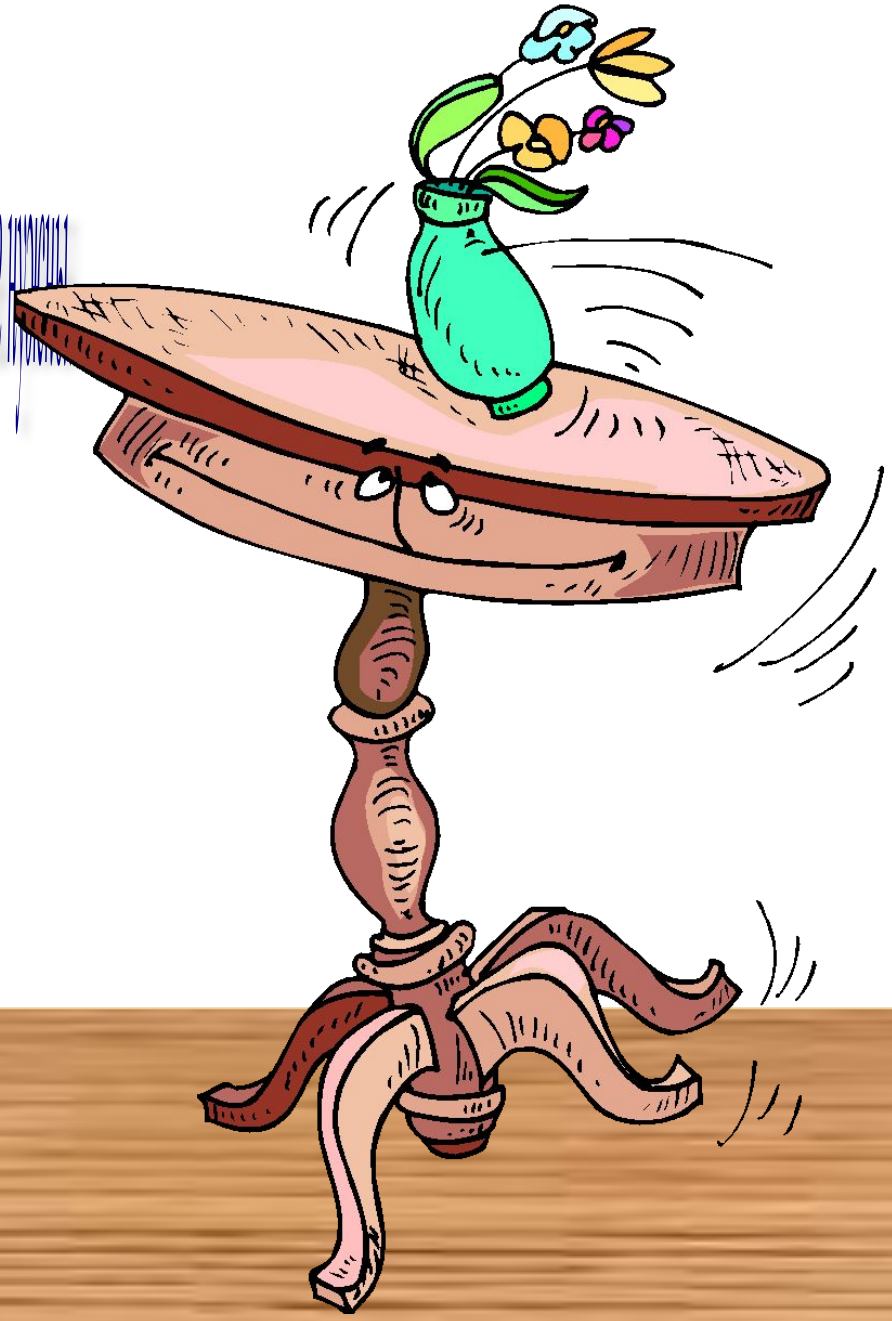

У столика была одна нога. Но зато с хорошей опорой. Но столик на ногу опирался. Этот столик не грустил.

$$2+2=4$$

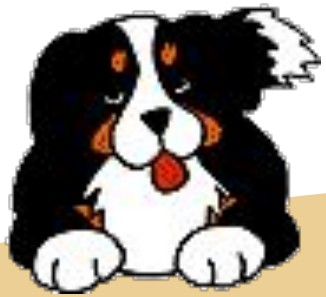

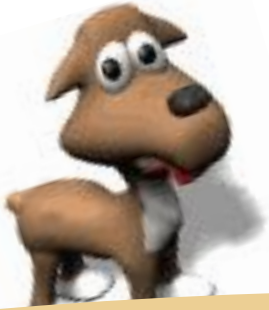

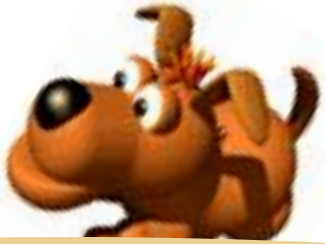

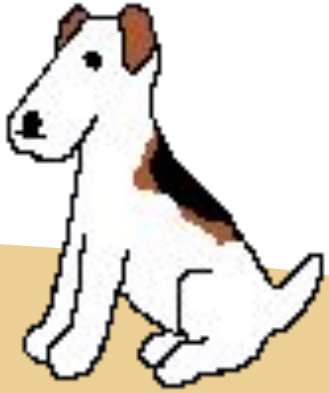

Хвостом у лапки свои колечком. У эрделя он как сосулька, у боксера - как кадушонка, Хвост на хвосте, да лапк нелепенько. На крючок похоже у борзой. Словно, стрелки разных часов у собачьей красоты.

Перечисли их попробуй. Все назвать их должен ты!

$$1+1+1+1=4$$