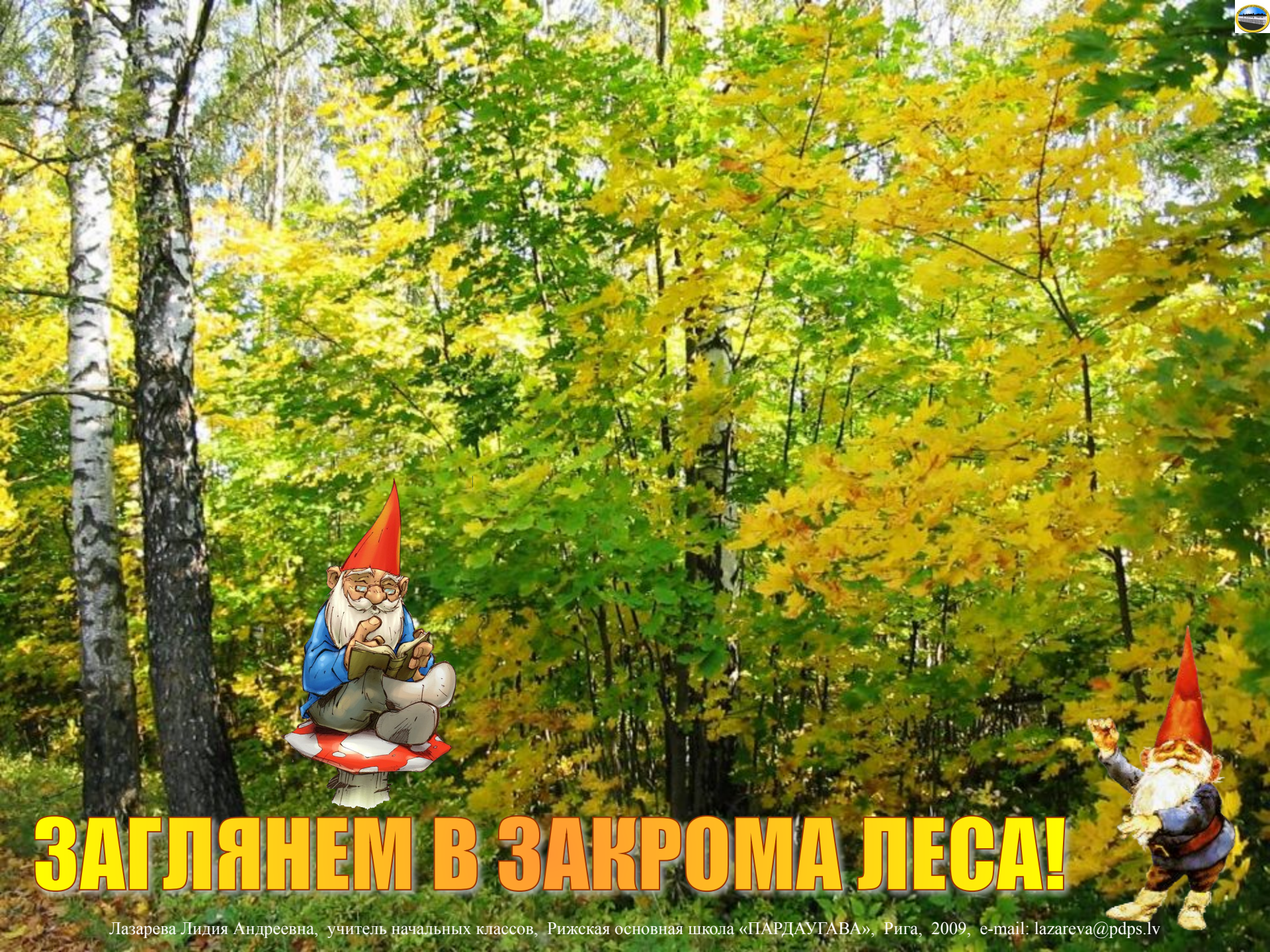

ЗАГЛЯНЕМ В ЗАКРОМА ЛЕСА!

Лазарева Лидия Андреевна, учитель начальных классов, Рижская основная школа «ПАРДАУГАВА», Рига, 2009, e-mail: lazareva@pdps.lv

Л. Н. Толстой
«Три медведя»

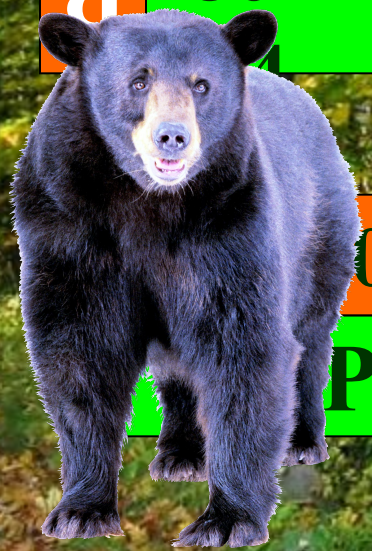

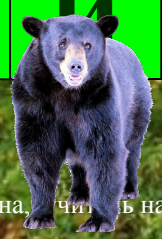

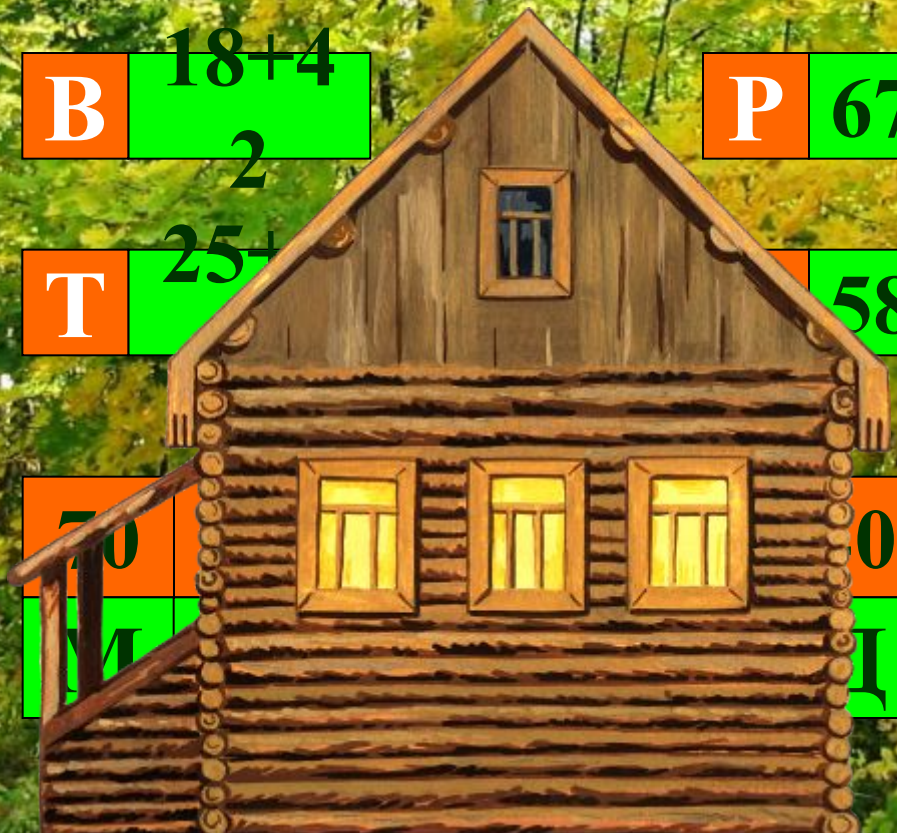

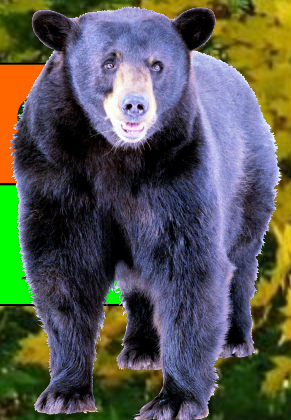

М	89-19	70	Д	13+27	40	С	45-15	30
И	52+28	80	В	18+42		Р	67-57	10
Я	86 + 4	90	Т	25+			58-38	20
	0	80		70			0	
	Р	И		М			Д	

Лазарева Лидия Андреевна, учитель начальных классов, Рижская основная школа «ПАРДАУГАВА», Рига, 2009, e-mail: lazareva@pdps.lv

Какое число следует при счете за числом:

483

530

480

501

700

811

Лазарева Лидия Андреевна, учитель начальных классов, Рижская основная школа «ПАРДАУГАВА», Рига, 2009, e-mail: lazareva@pd

Какое число предшествует при счете числу:

21
6

39
9

58
9

35
9

18
6

89
9

Лазарева Лидия Андреевна, учитель начальных классов, Рижская основная школа «ПАРДАУГАВА», Рига, 2009, e-mail: lazareva@pd

Расскажите все, что знаете о числе 470:

- трехзначное;
- 4 сот., 7 дес.;
- предыдущее – 469;
- последующее – 471;
- сумма цифр равна 12;
- сумма разрядных слагаемых равна 400+70.

Лазарева Лидия Андреевна, учитель начальных классов, Рижская основная школа «ПАРДАУГАВА», Рига, 2009, e-mail: lazareva@pd

Вычисли:

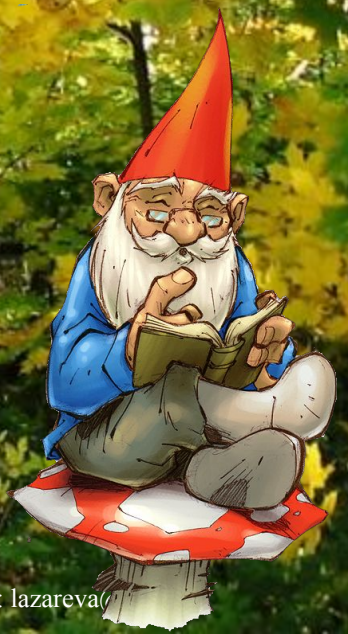

32 + 40 = 140 − 110 + 114 − 100 + 60 + 300 = 360

Лазарева Лидия Андреевна, учитель начальных классов, Рижская основная школа «ПАРДАУГАВА», Рига, 2009, e-mail: lazareva

В каких числах сумма цифр равна 18?

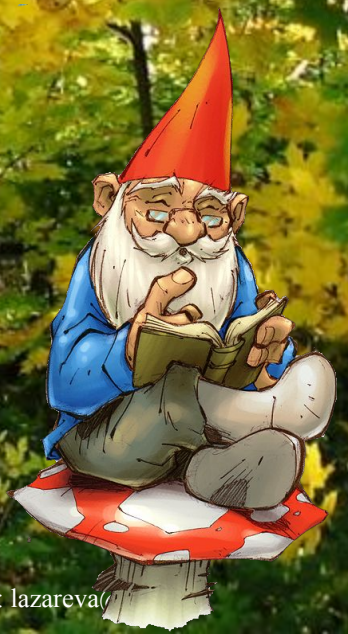

495

680

78

954

230

108

336

460

Лазарева Лидия Андреевна, учитель начальных классов, Рижская основная школа «ПАРДАУГАВА», Рига, 2009, e-mail: lazareva

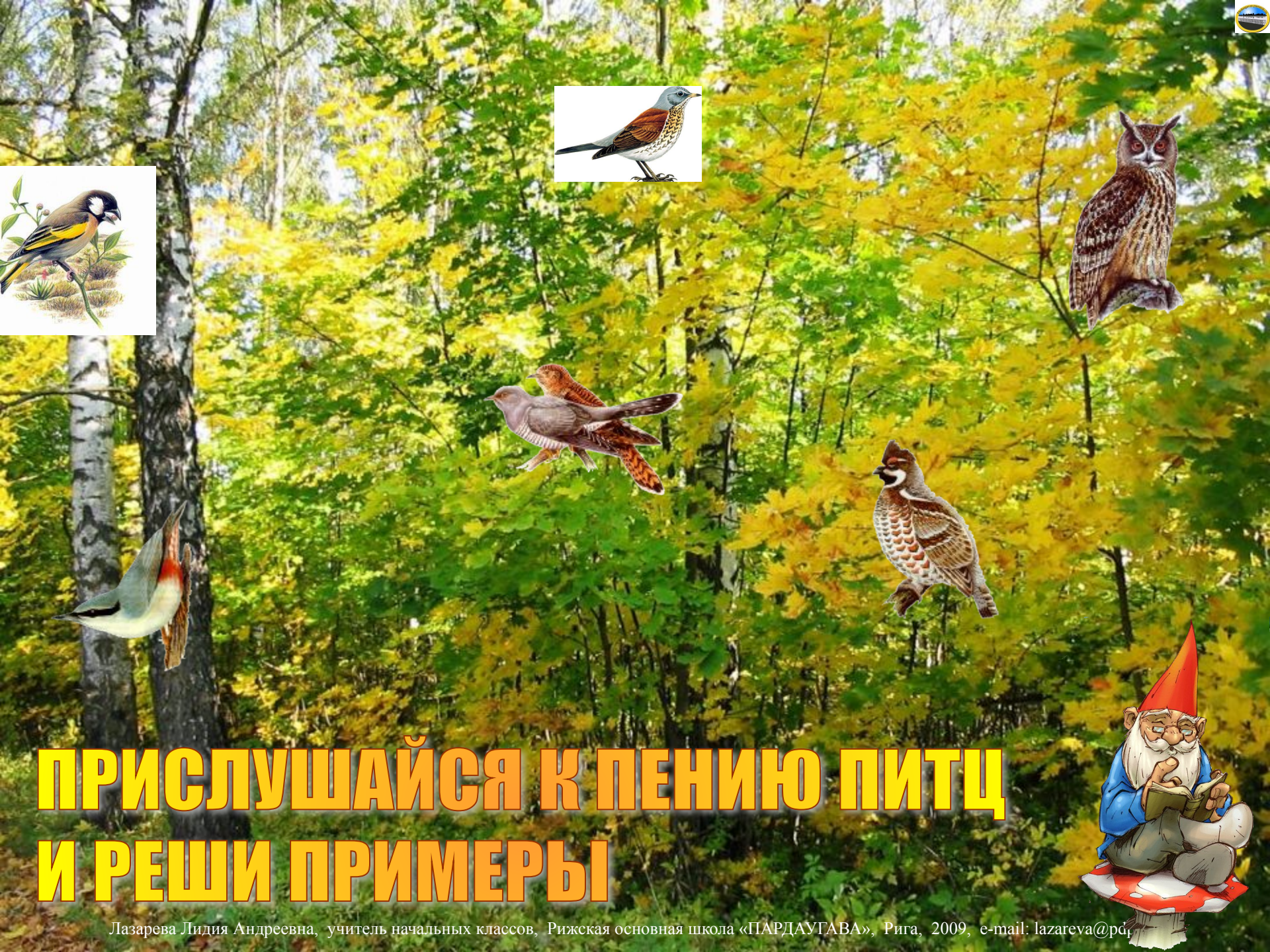

ПРИСЛУШАЙСЯ К ПЕНИЮ ПИТЦ И РЕШИ ПРИМЕРЫ

Лазарева Лидия Андреевна, учитель начальных классов, Рижская основная школа «ПАРДАУГАВА», Рига, 2009, e-mail: lazareva@pd

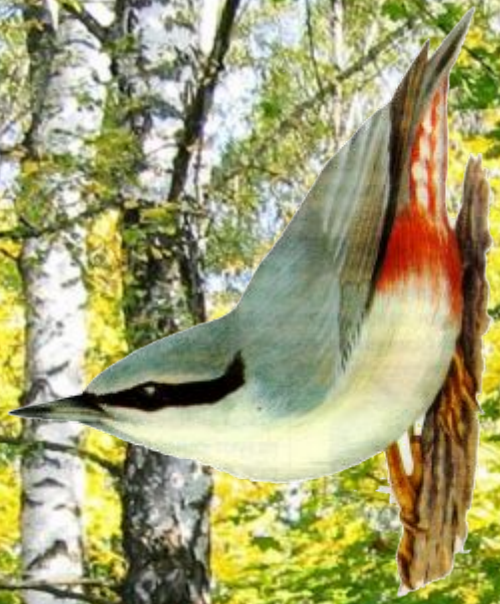

391

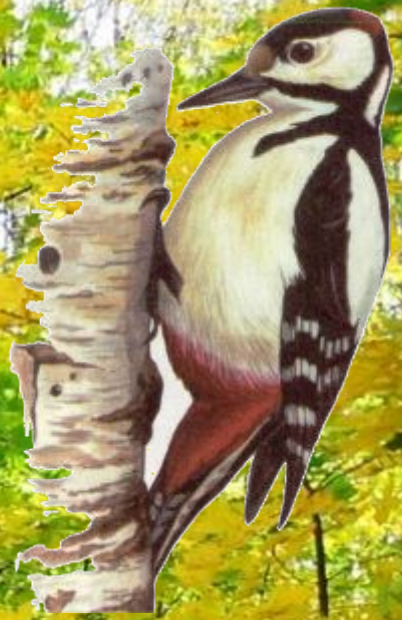

390

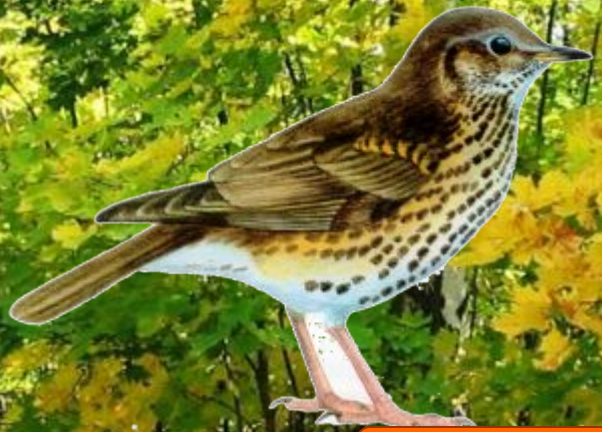

389

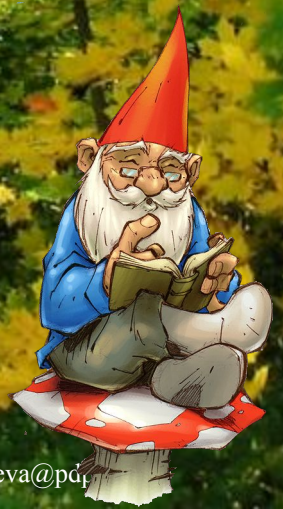

256 + 134 =

Лазарева Лидия Андреевна, учитель начальных классов, Рижская основная школа «ПАРДАУГАВА», Рига, 2009, e-mail: lazareva@pd

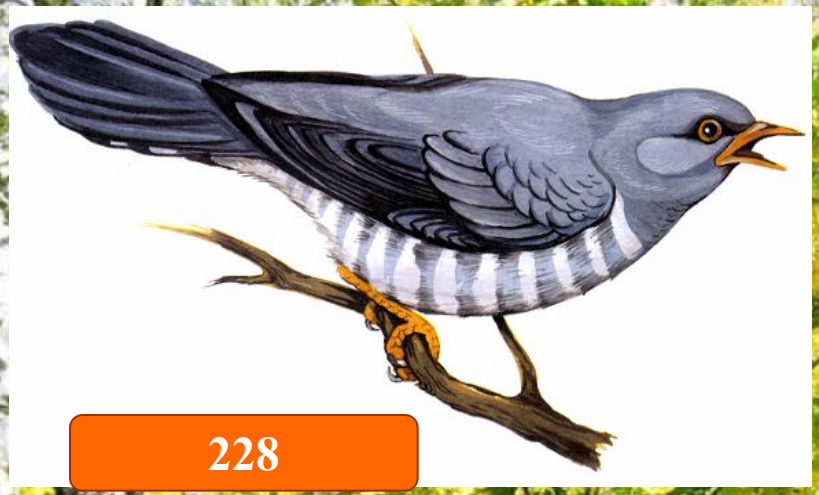

228

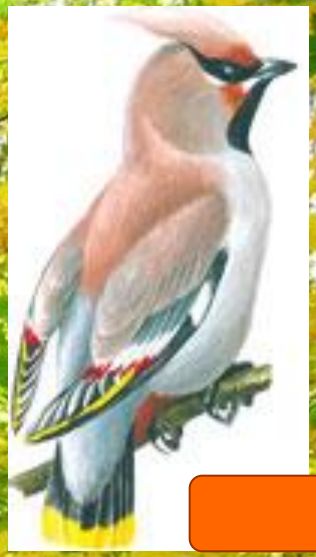

227

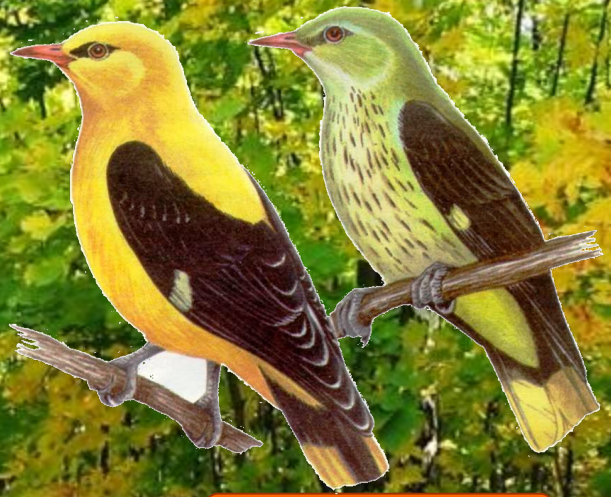

239

457 –

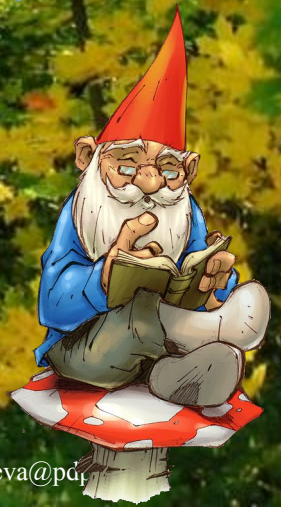

229 =

Лазарева Лидия Андреевна, учитель начальных классов, Рижская основная школа «ПАРДАУГАВА», Рига, 2009, e-mail: lazareva@pd

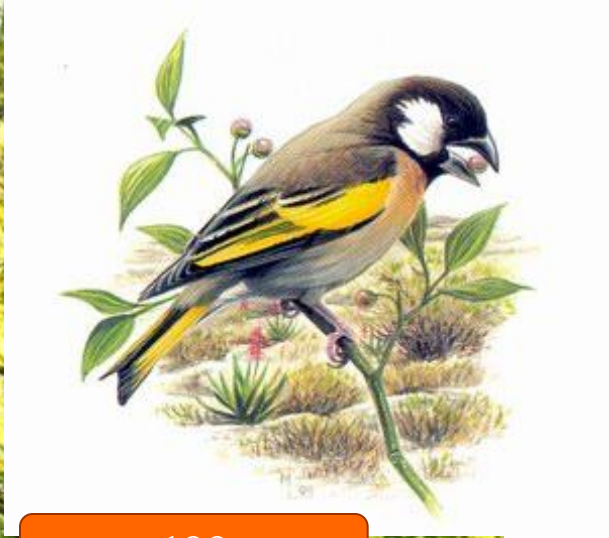

199

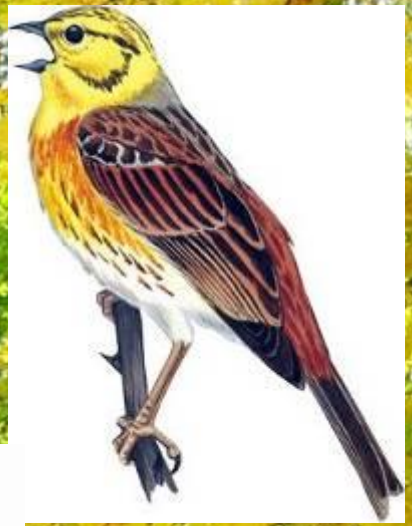

203

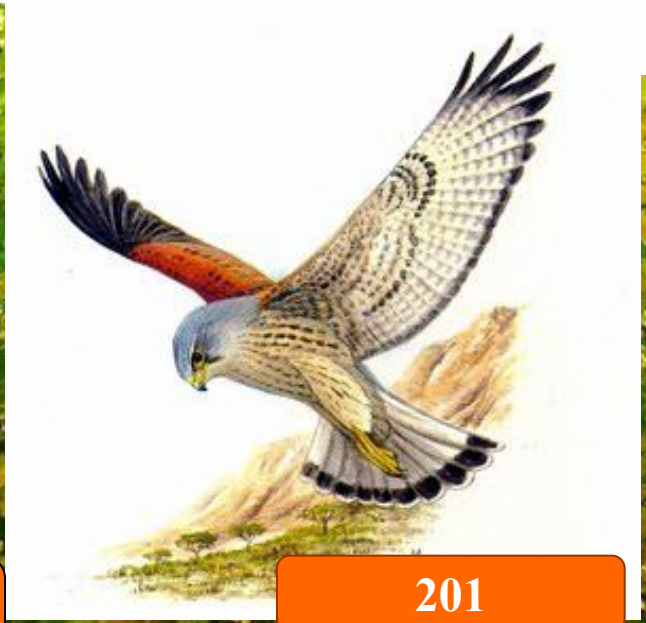

201

500 -

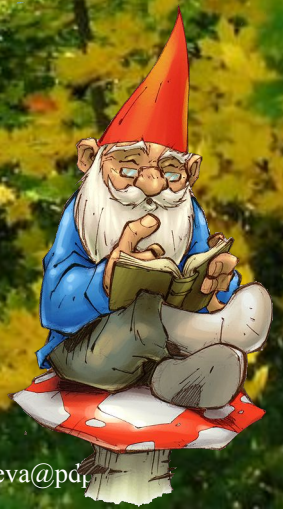

299 =

Лазарева Лидия Андреевна, учитель начальных классов, Рижская основная школа «ПАРДАУГАВА», Рига, 2009, e-mail: lazareva@pd

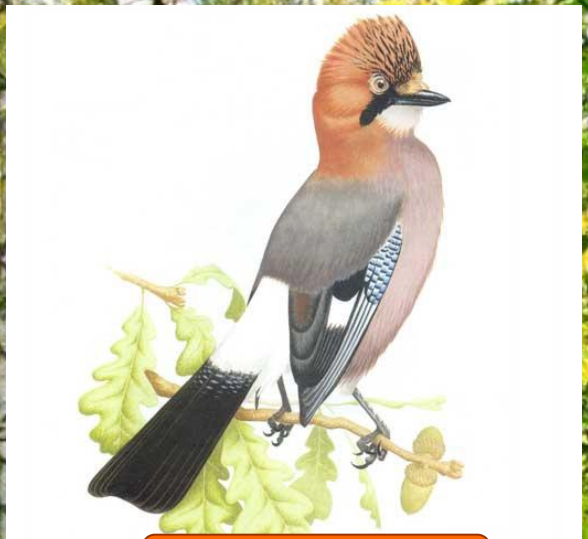

435

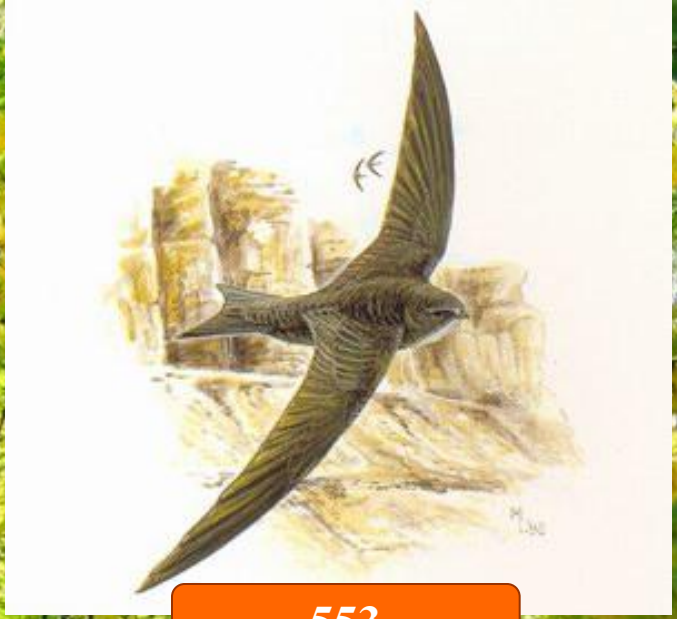

553

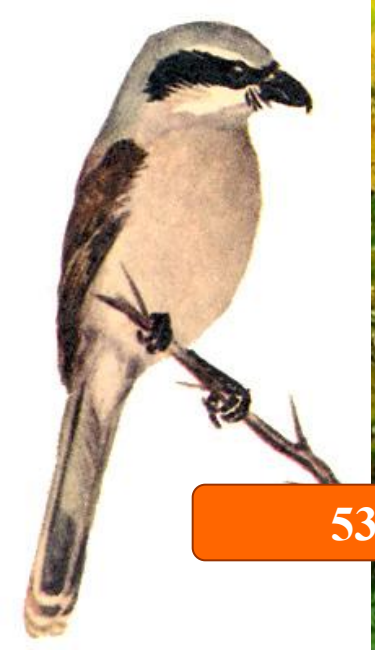

535

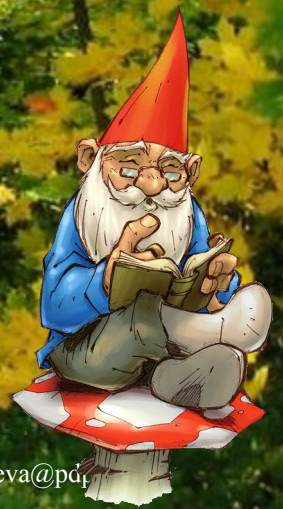

300 +235 =

Лазарева Лидия Андреевна, учитель начальных классов, Рижская основная школа «ПАРДАУГАВА», Рига, 2009, e-mail: lazareva@pd

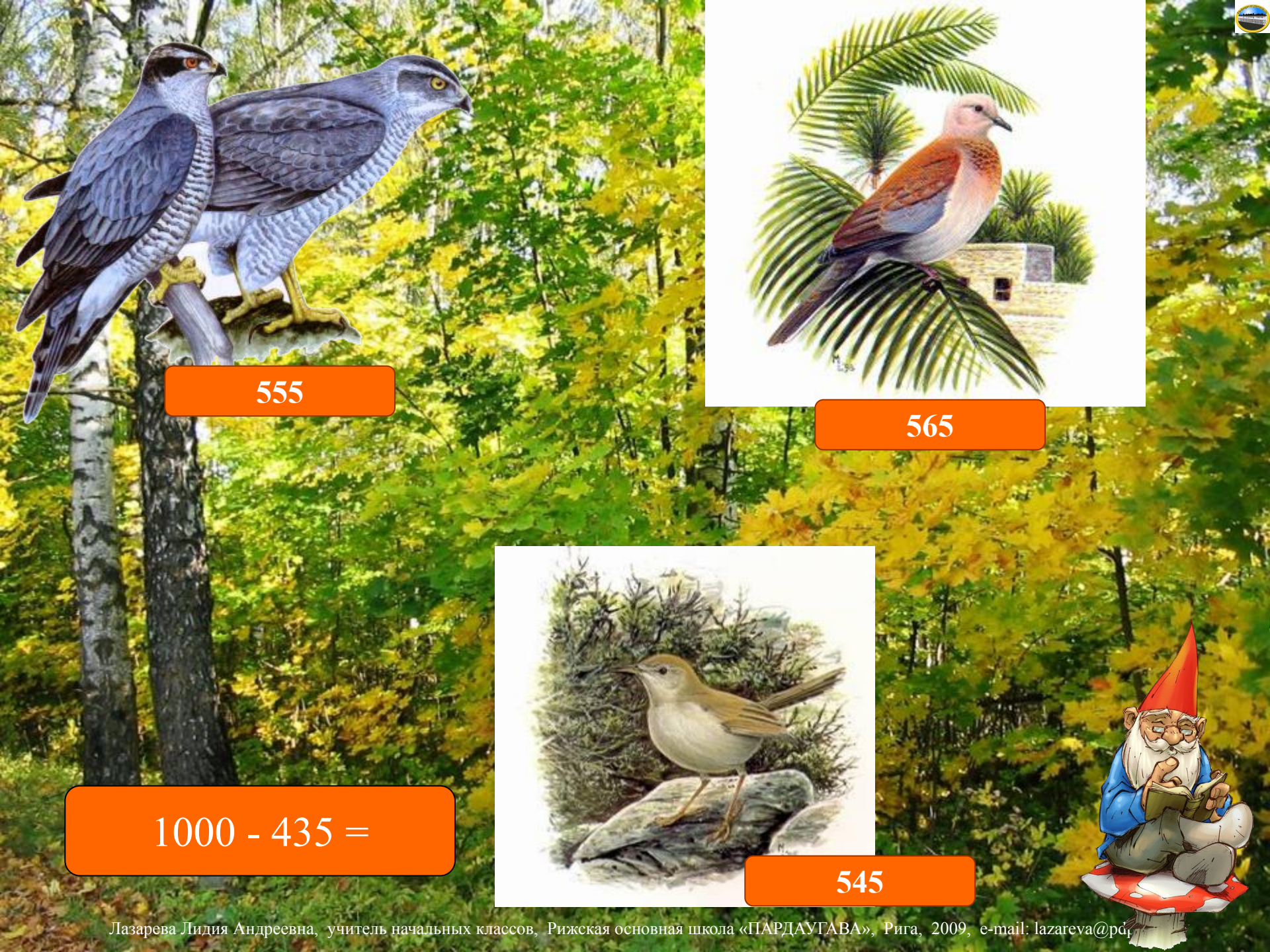

Лазарева Лидия Андреевна, учитель начальных классов, Рижская основная школа «ПАРДАУГАВА», Рига, 2009, e-mail: lazareva@pd

КОТОРЫЙ ЧАС?
НЕ ЗАДЕРЖАЛИСЬ МЫ В ЛЕСУ?

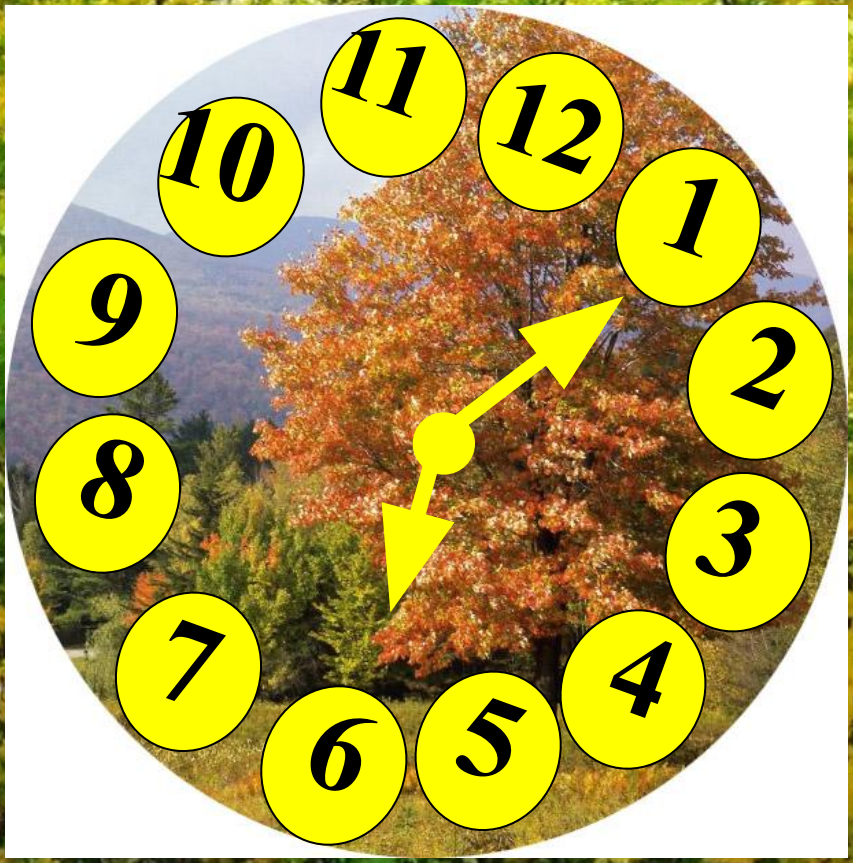

Лазарева Лидия Андреевна, учитель начальных классов, Рижская основная школа «ПАРДАУГАВА», Рига, 2009, e-mail: lazareva@pdps.lv

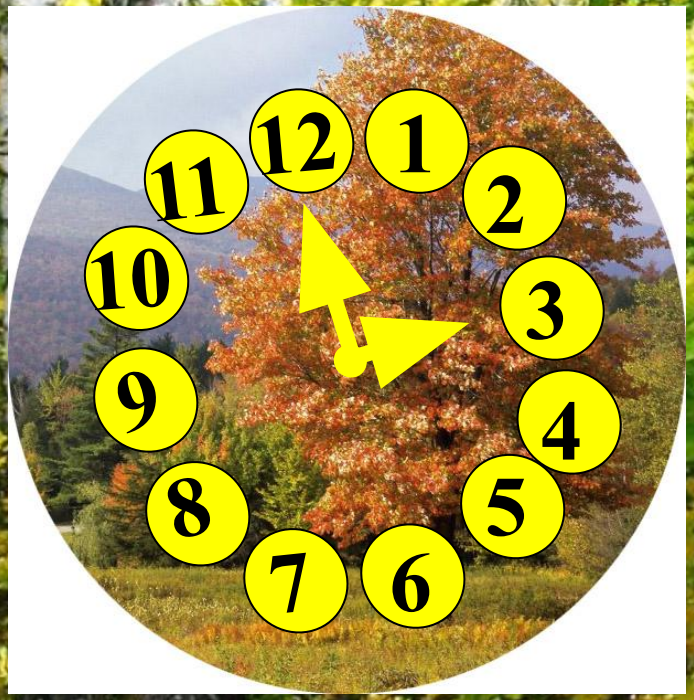

12Ч 15МИН

15Ч

2Ч

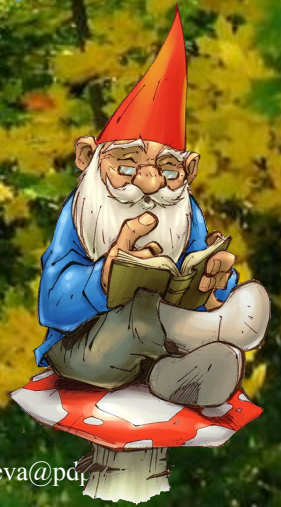

Лазарева Лидия Андреевна, учитель начальных классов, Рижская основная школа «ПАРДАУГАВА», Рига, 2009, e-mail: lazareva@pd

12Ч 25МИН

19Ч

17Ч

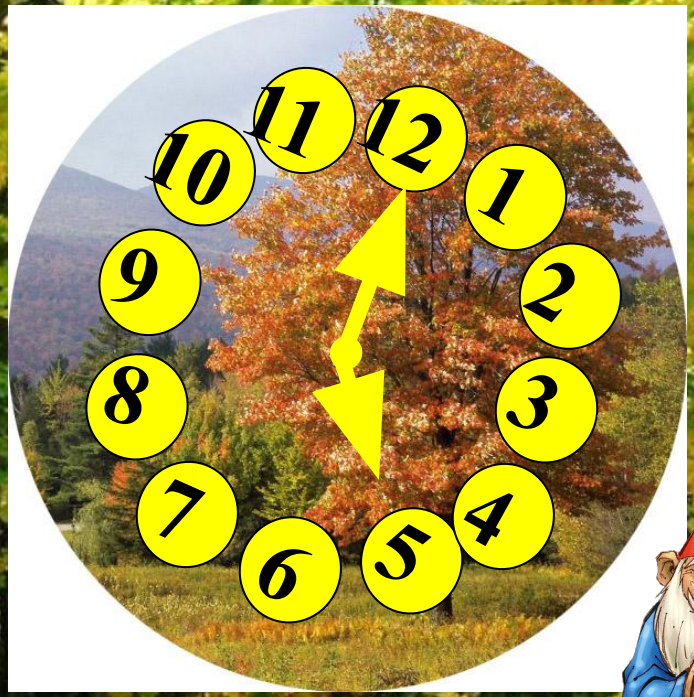

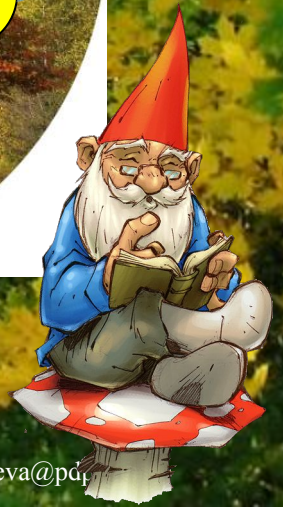

Лазарева Лидия Андреевна, учитель начальных классов, Рижская основная школа «ПАРДАУГАВА», Рига, 2009, e-mail: lazareva@pd

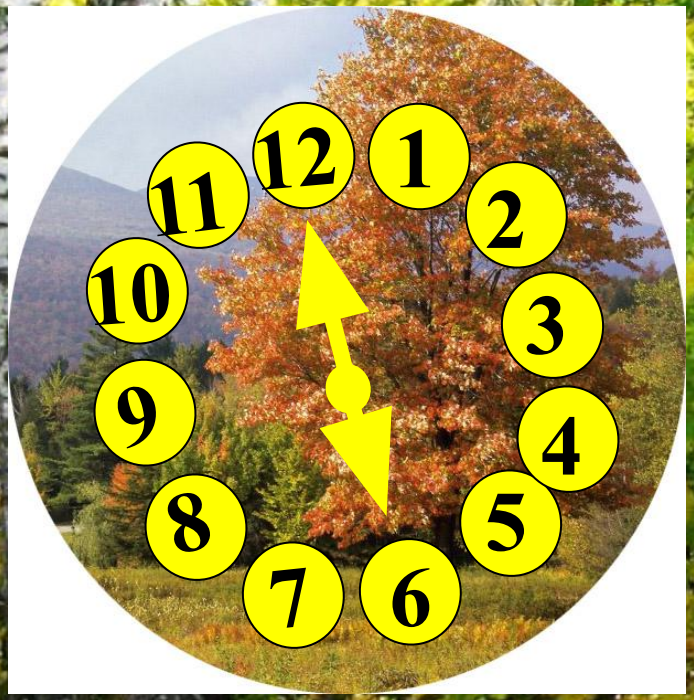

13Ч 30МИН

6Ч

11Ч 30МИН

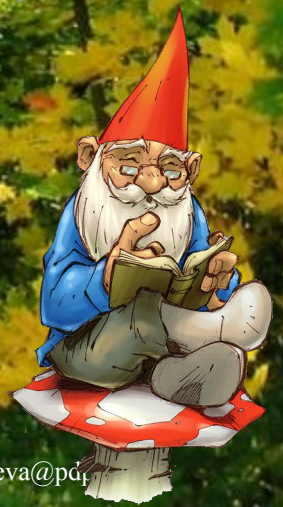

Лазарева Лидия Андреевна, учитель начальных классов, Рижская основная школа «ПАРДАУГАВА», Рига, 2009, e-mail: lazareva@pd

11Ч 40МИН

12Ч 40МИН

20Ч

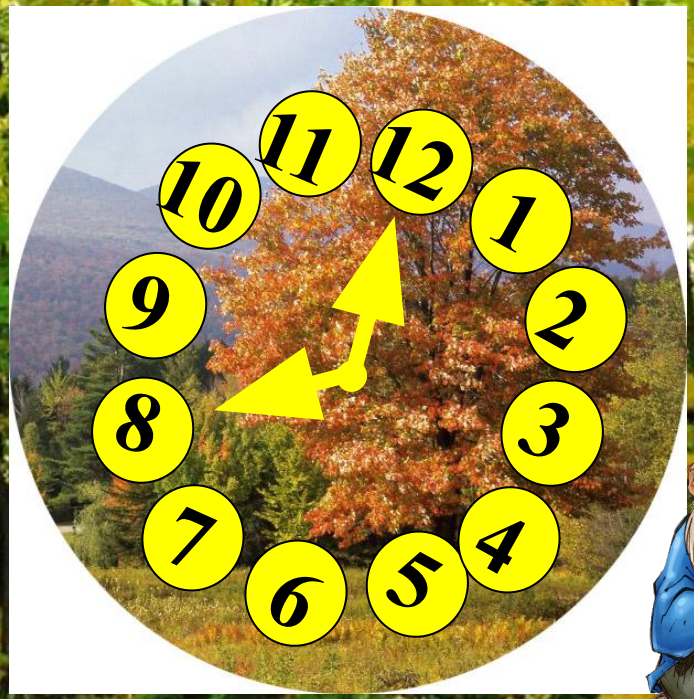

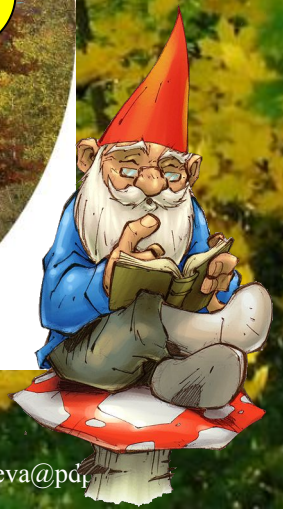

Лазарева Лидия Андреевна, учитель начальных классов, Рижская основная школа «ПАРДАУГАВА», Рига, 2009, e-mail: lazareva@pd

10Ч 10МИН

1Ч 50МИН

2Ч 50МИН

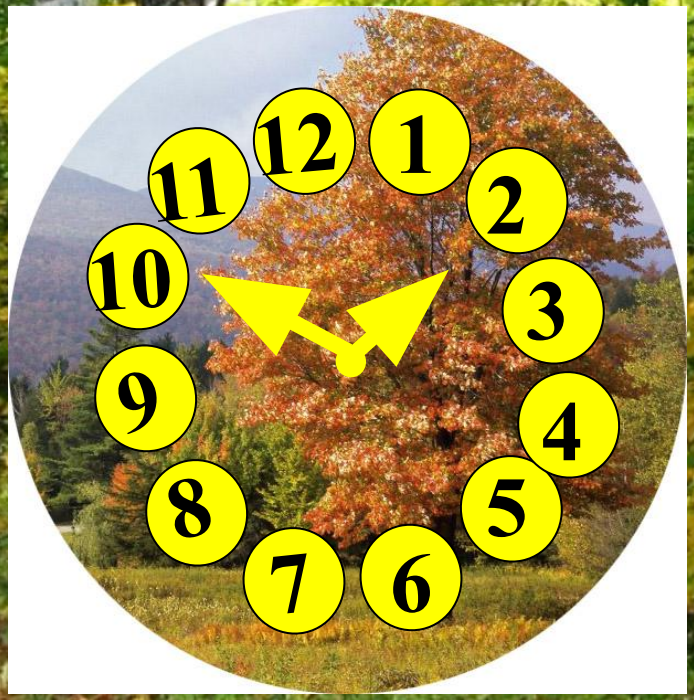

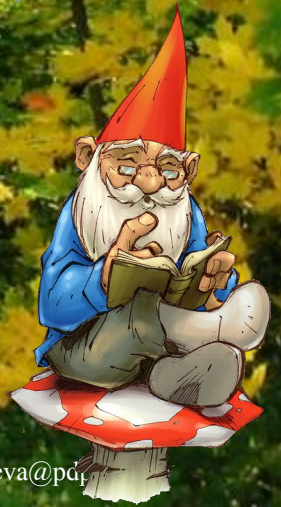

Лазарева Лидия Андреевна, учитель начальных классов, Рижская основная школа «ПАРДАУГАВА», Рига, 2009, e-mail: lazareva@pd

22ч

21ч

23ч

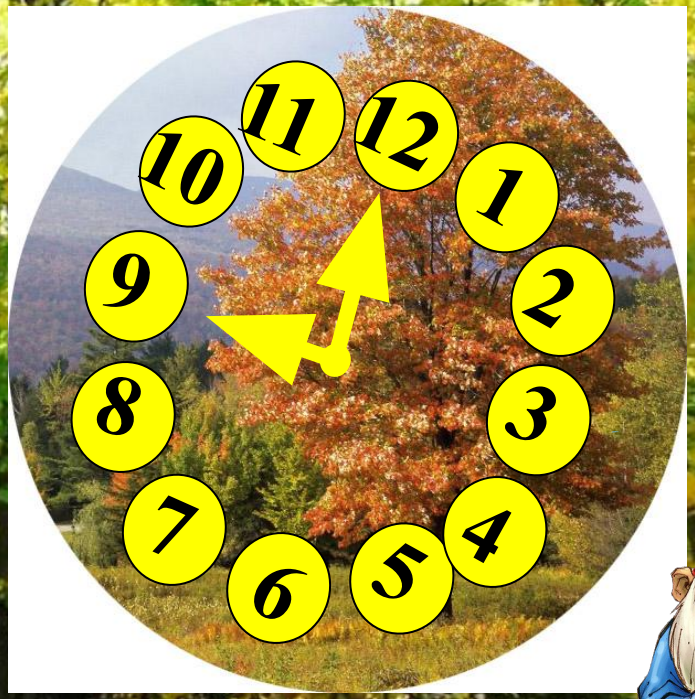

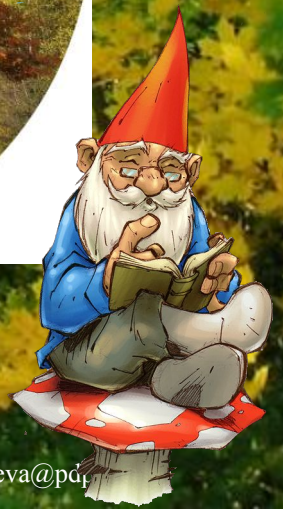

Лазарева Лидия Андреевна, учитель начальных классов, Рижская основная школа «ПАРДАУГАВА», Рига, 2009, e-mail: lazareva@pd

4Ч 15МИН
4Ч 45МИН
5Ч 45МИН

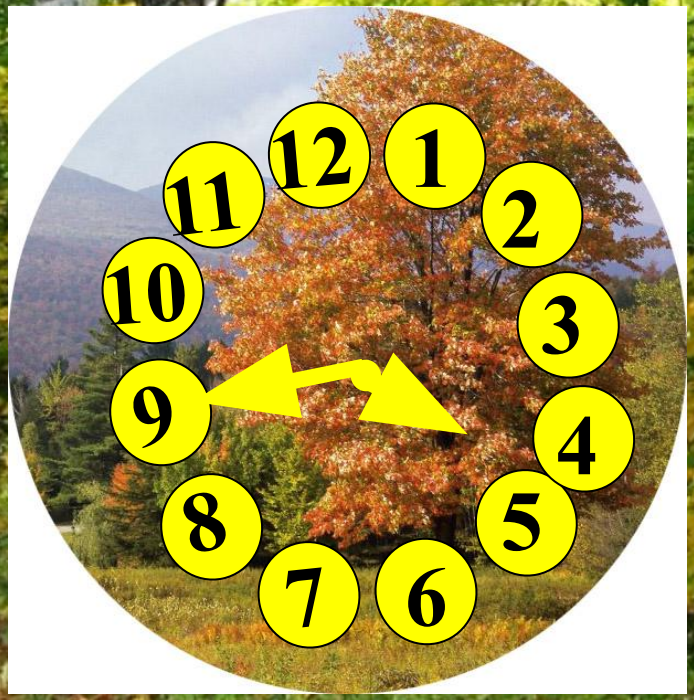

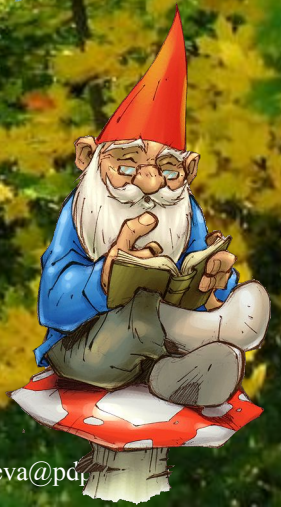

Лазарева Лидия Андреевна, учитель начальных классов, Рижская основная школа «ПАРДАУГАВА», Рига, 2009, e-mail: lazareva@pd

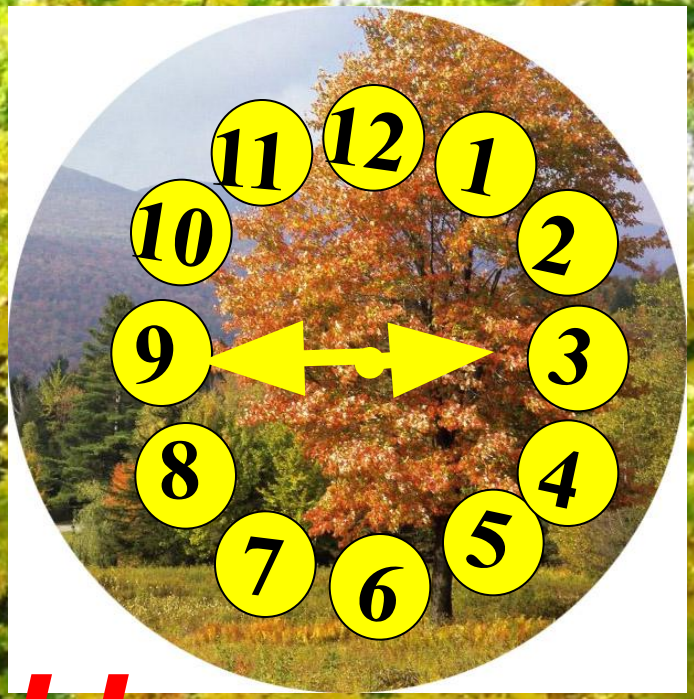

9Ч 15МИН
2Ч 45МИН
3Ч 45МИН

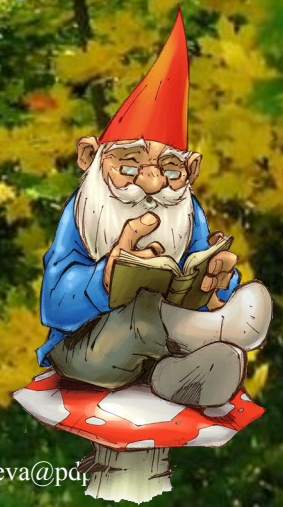

Лазарева Лидия Андреевна, учитель начальных классов, Рижская основная школа «ПАРДАУГАВА», Рига, 2009, e-mail: lazareva@pd

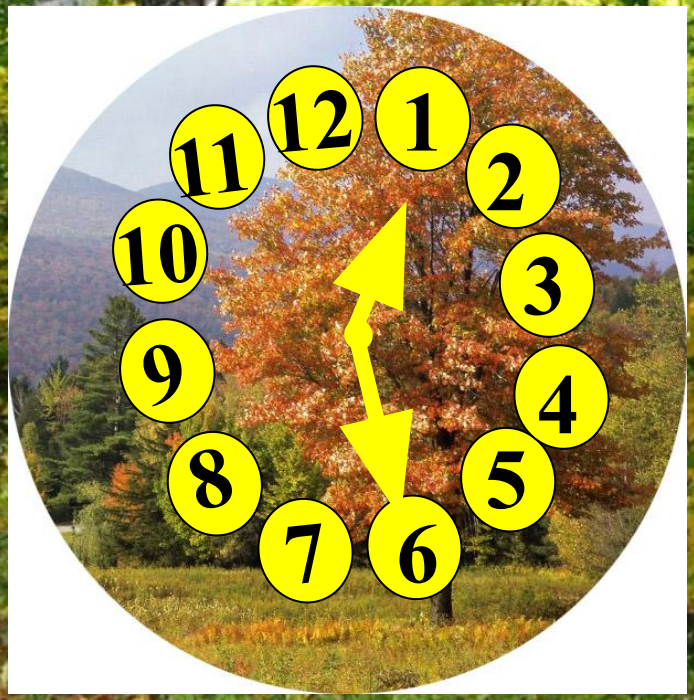

6Ч 10МИН

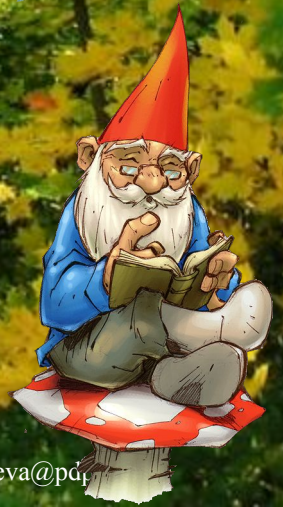

1Ч 30МИН

2Ч 30МИН

Лазарева Лидия Андреевна, учитель начальных классов, Рижская основная школа «ПАРДАУГАВА», Рига, 2009, e-mail: lazareva@pd

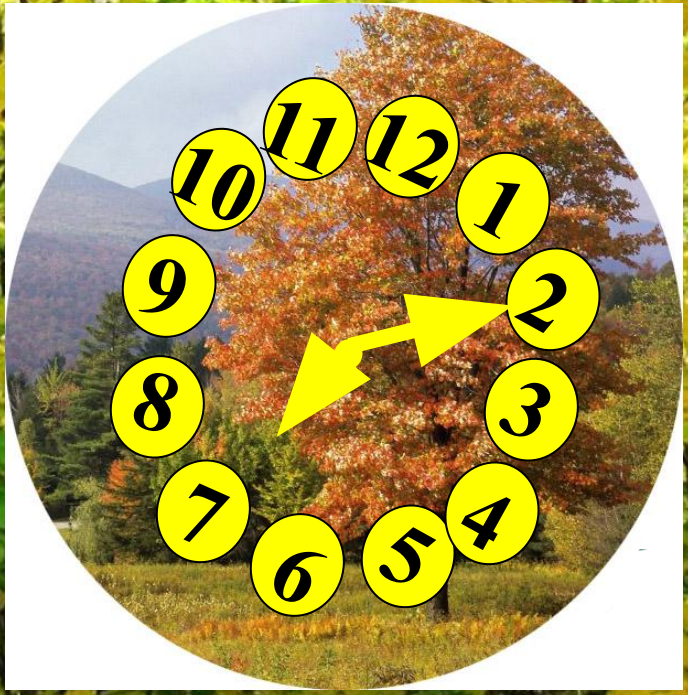

18Ч 10МИН

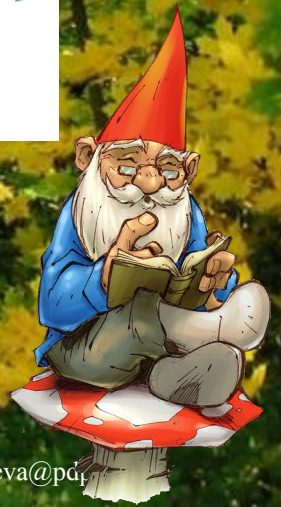

19Ч 10МИН
14Ч 35МИН

Лазарева Лидия Андреевна, учитель начальных классов, Рижская основная школа «ПАРДАУГАВА», Рига, 2009, e-mail: lazareva@pd

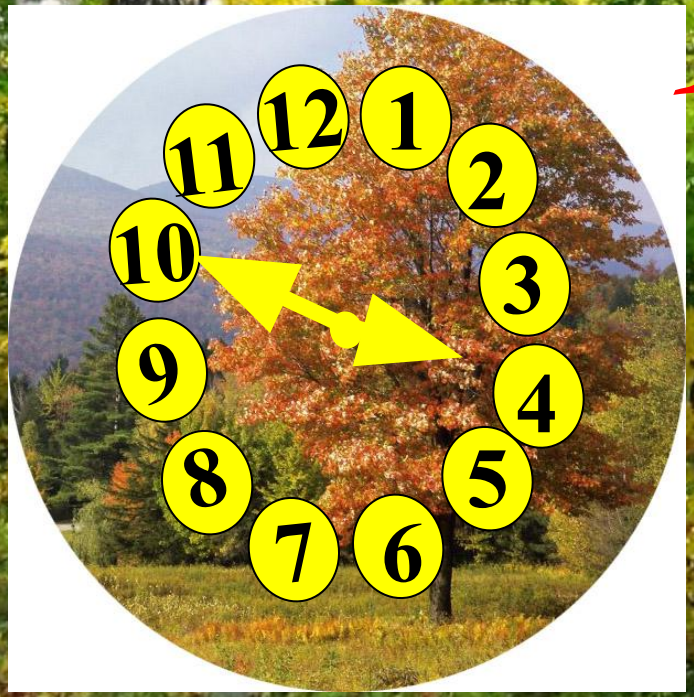

10Ч 20МИН

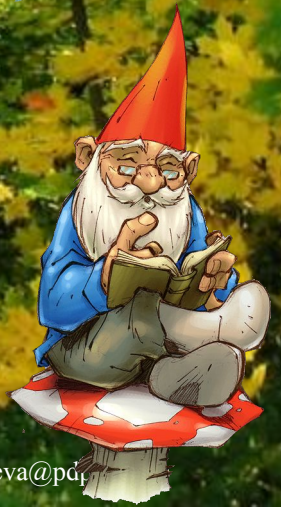

17Ч 50МИН

15Ч 50МИН

Лазарева Лидия Андреевна, учитель начальных классов, Рижская основная школа «ПАРДАУГАВА», Рига, 2009, e-mail: lazareva@pd

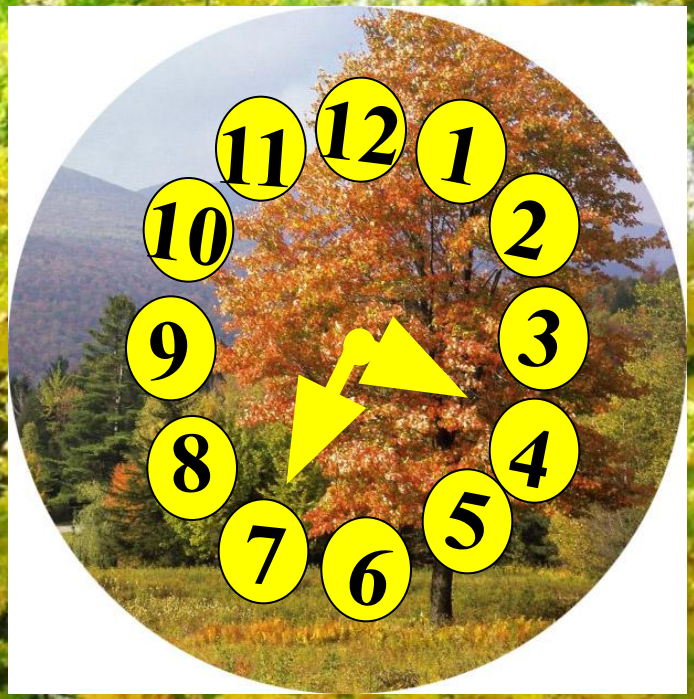

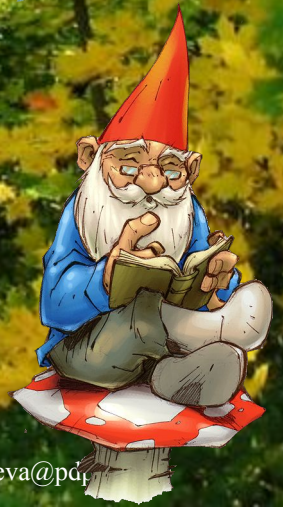

154 35МИН
164 30МИН
194 20МИН

Лазарева Лидия Андреевна, учитель начальных классов, Рижская основная школа «ПАРДАУГАВА», Рига, 2009, e-mail: lazareva@pd

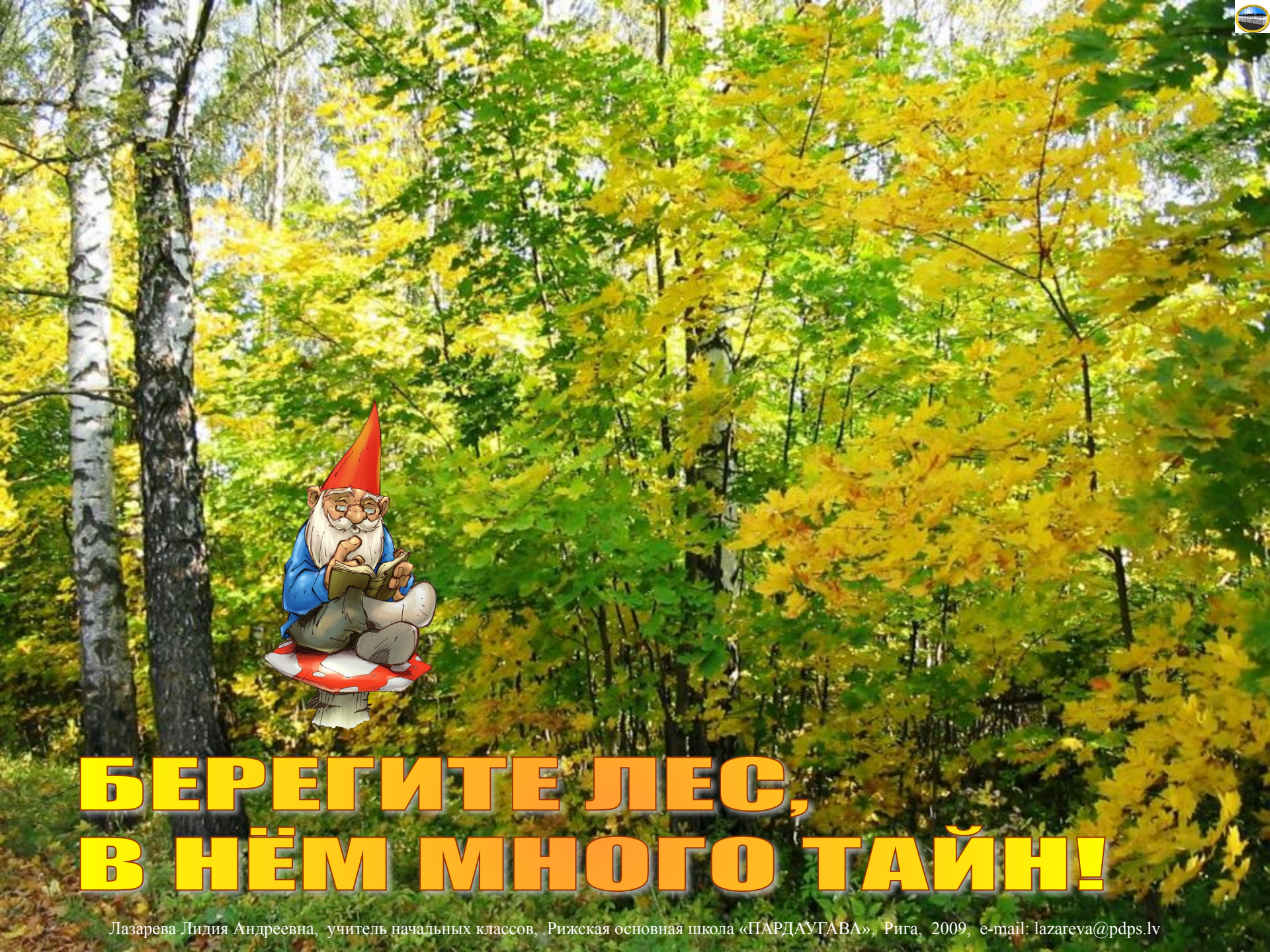

БЕРЕГИТЕ ЛЕС, В НЁМ МНОГО ТАЙН!

Лазарева Лидия Андреевна, учитель начальных классов, Рижская основная школа «ПАРДАУГАВА», Рига, 2009, e-mail: lazareva@pdps.lv