МОУ «Буканская СОШ» Мамонтовского района
Алтайского края

учитель начальных классов Скорик Елена Александровна
урок математики во 2 классе
программа «Школа России»

Тема урока «Закрепление изученного»

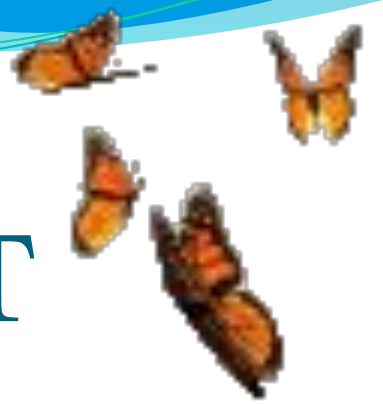

Вот опять звенит звонок,
приглашает на урок.
Много надо повторить
чтобы летом не забыть

Цели:

1. Повторить изученное в течении года

2. Развивать вычислительные навыки, логическое мышление, внимание, наблюдательность, смекалку

3. Отрабатывать навыки устного счета

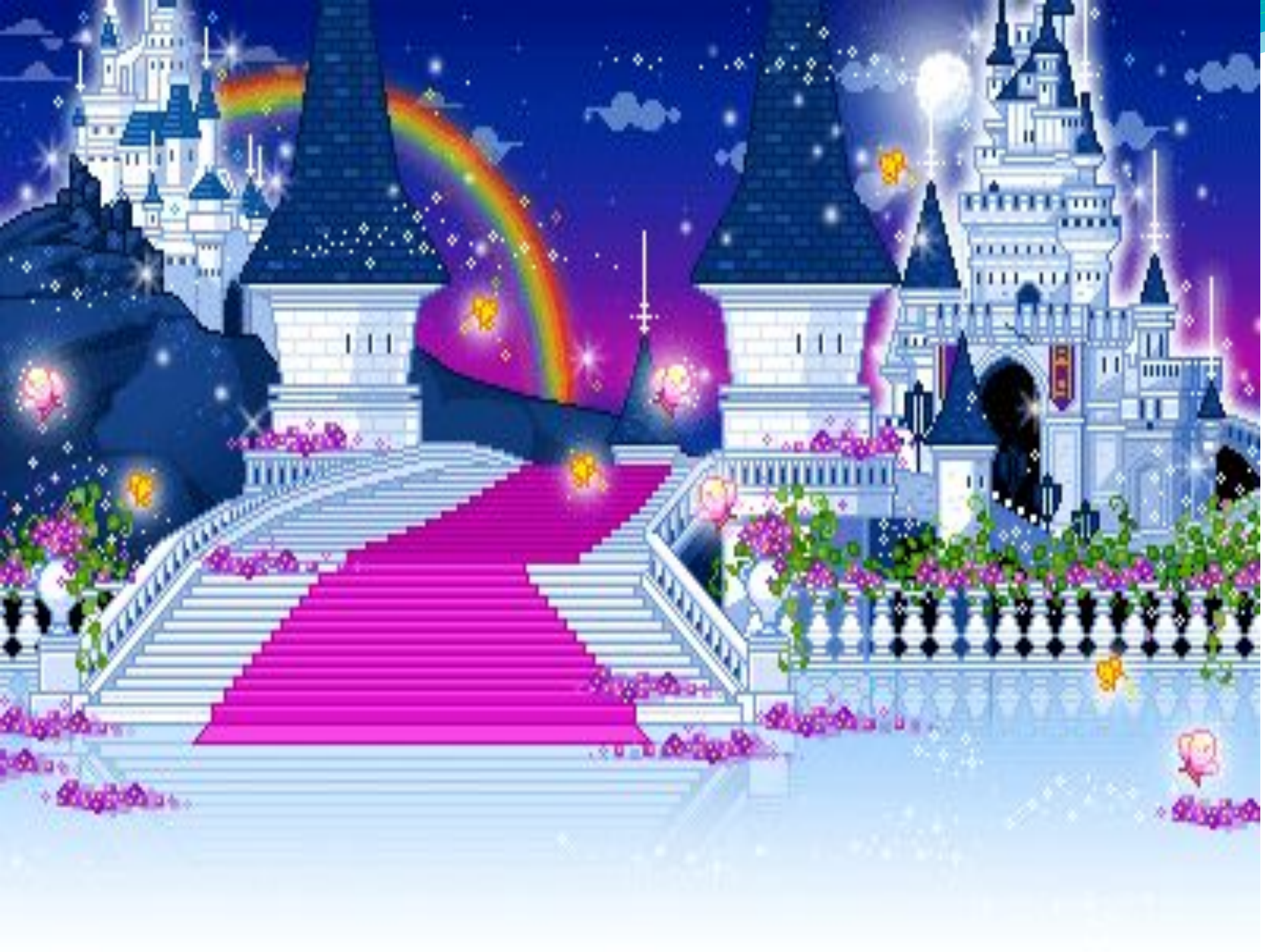

57-7	6 : 3	9 · 2	66+33	50·2

47 + 7	13+13

44	2	18	26	54	99	100
О	Б	Е	Л	Ч	К	А

Б	е	л	о	ч	к	а

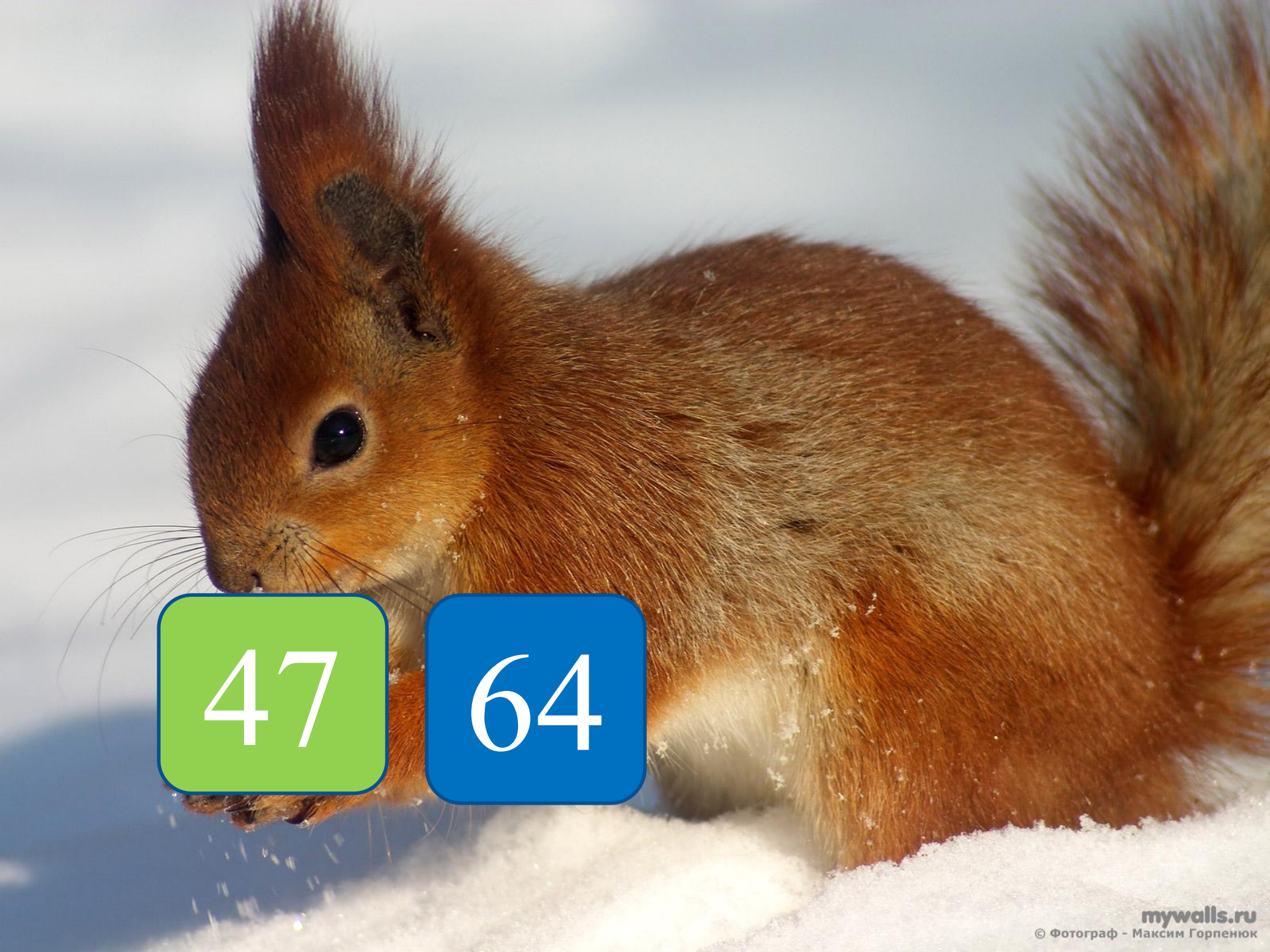
47
64
mywalls.ru
© Фотограф - Максим Горпенюк

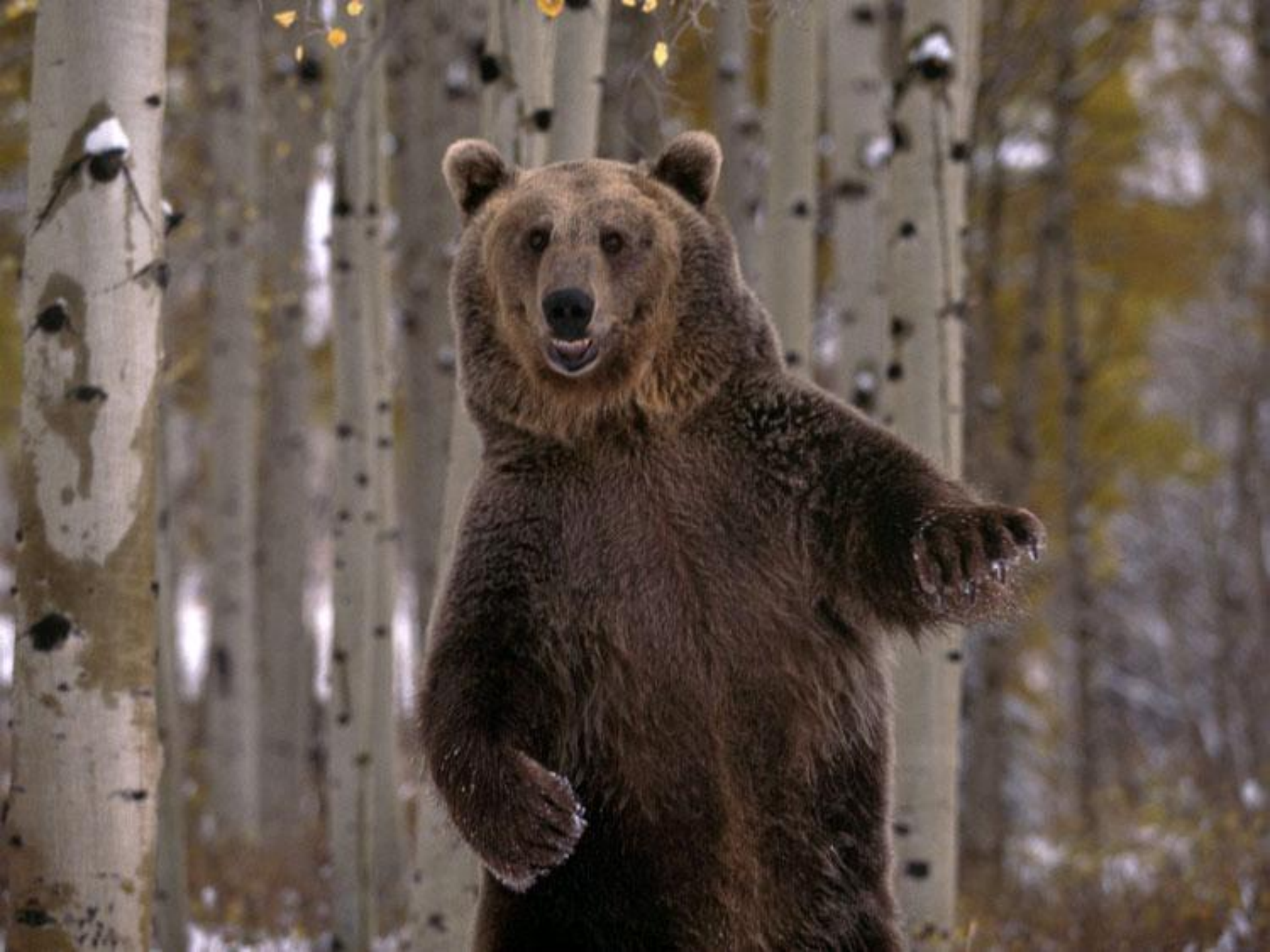

Решите задачу:

В субботу Нина прочитала 11 страниц книги, а в воскресенье – на 3 страницы меньше. Сколько страниц книги Нина прочитала за эти два дня?

Сделайте краткую запись и решите задачу.

Проверка

С – 11 с.

В – ?на 3 с. <

Всего - ?

1)11 – 3 = 8 (с) в воскресенье

2)11 + 8 =19(с)

Ответ: 19 страниц

Решите уравнение

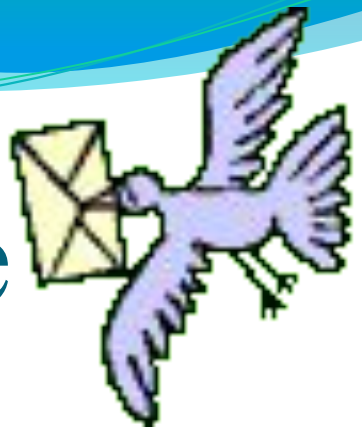

$$25 + x = 64$$

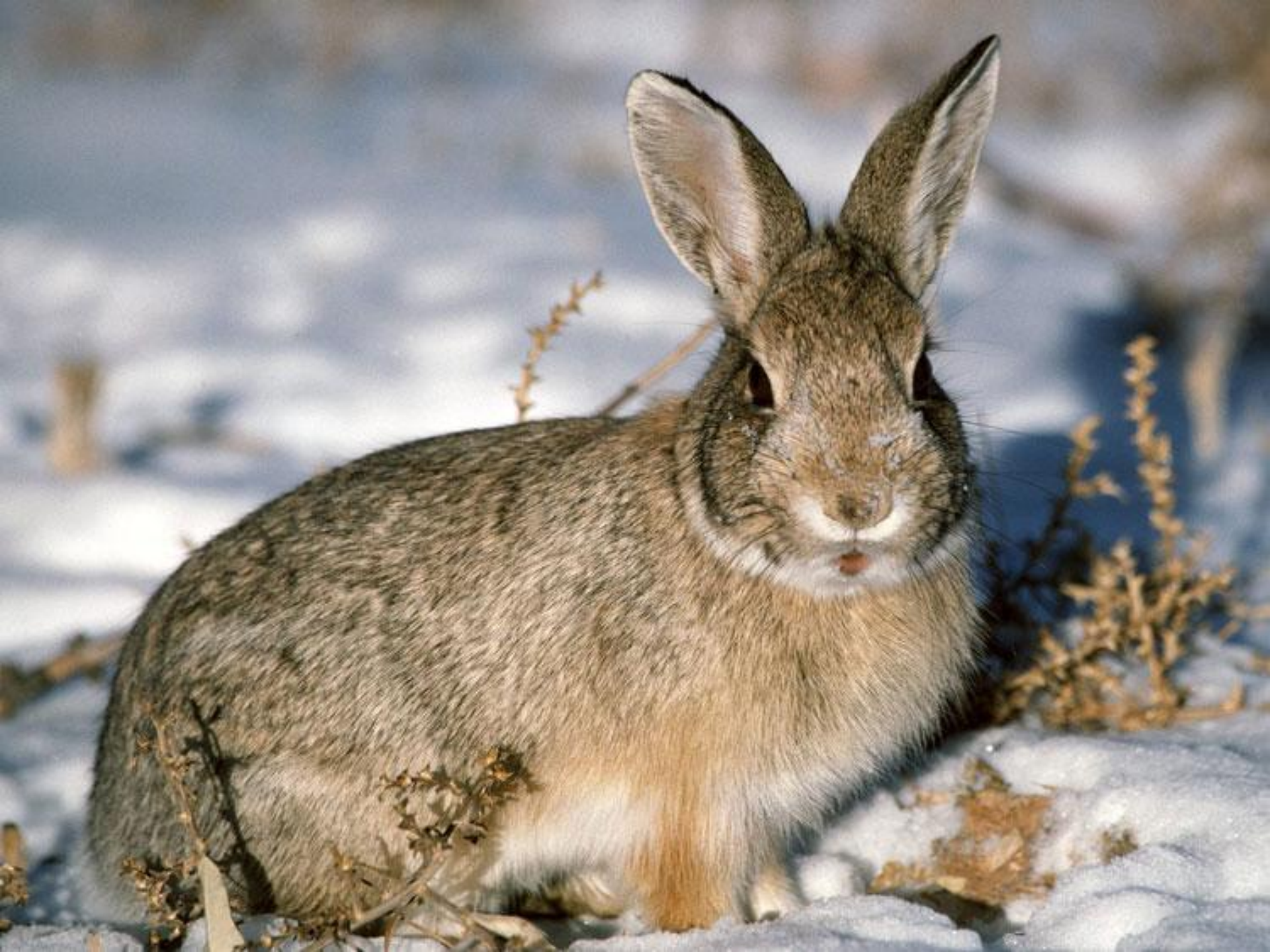

Геометрическая задача

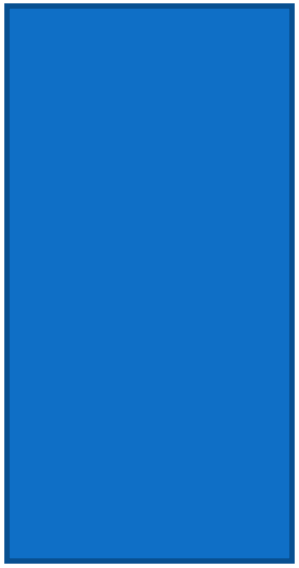

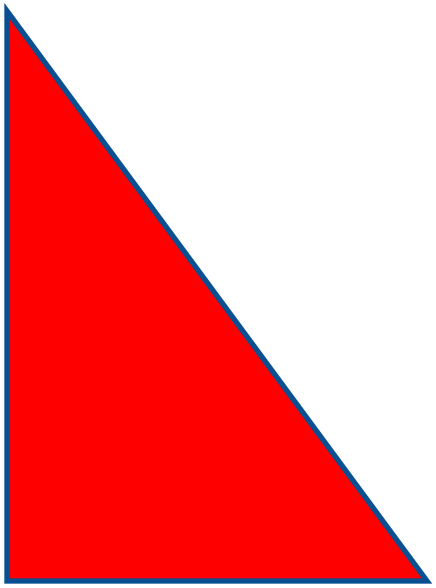

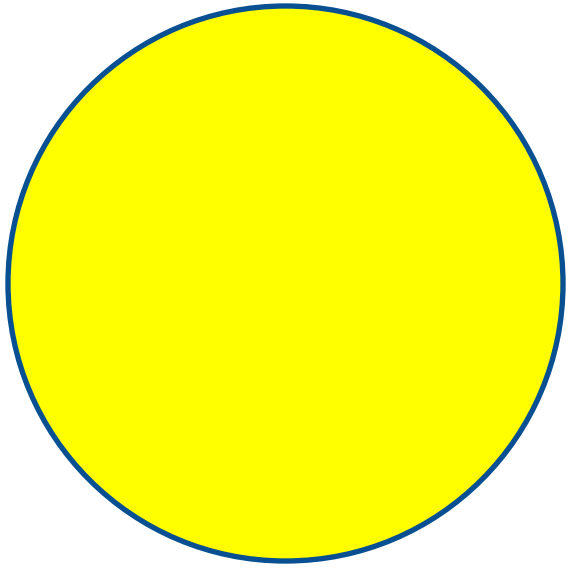

Стороны прямоугольника равны 4см и 3 см. Найдите периметр прямоугольника.

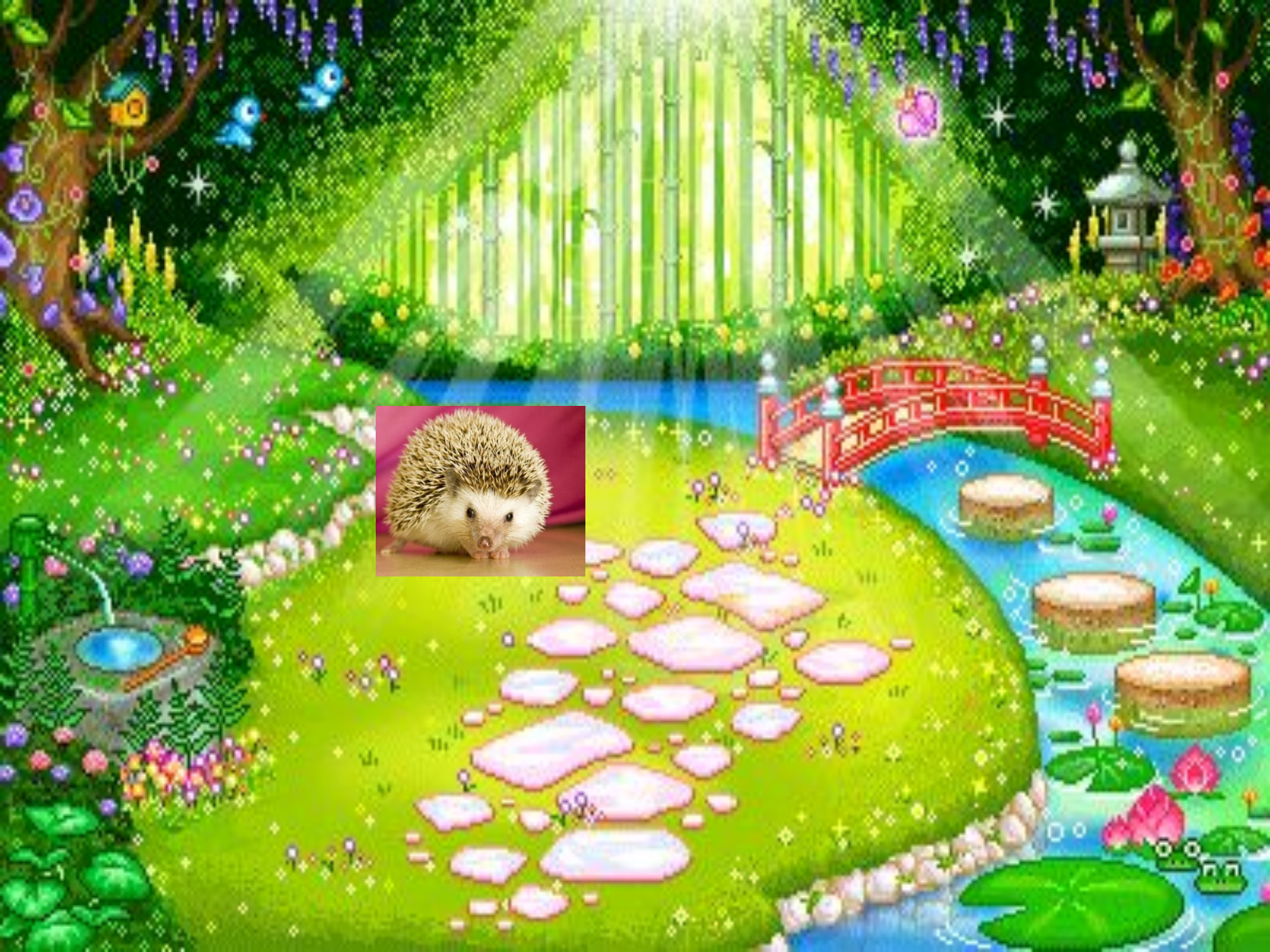

физкультминутка

Один, два – выше голова!

Три, четыре – руки шире!

Пять, шесть – тихо сесть!

Семь, восемь - лень отбросим!

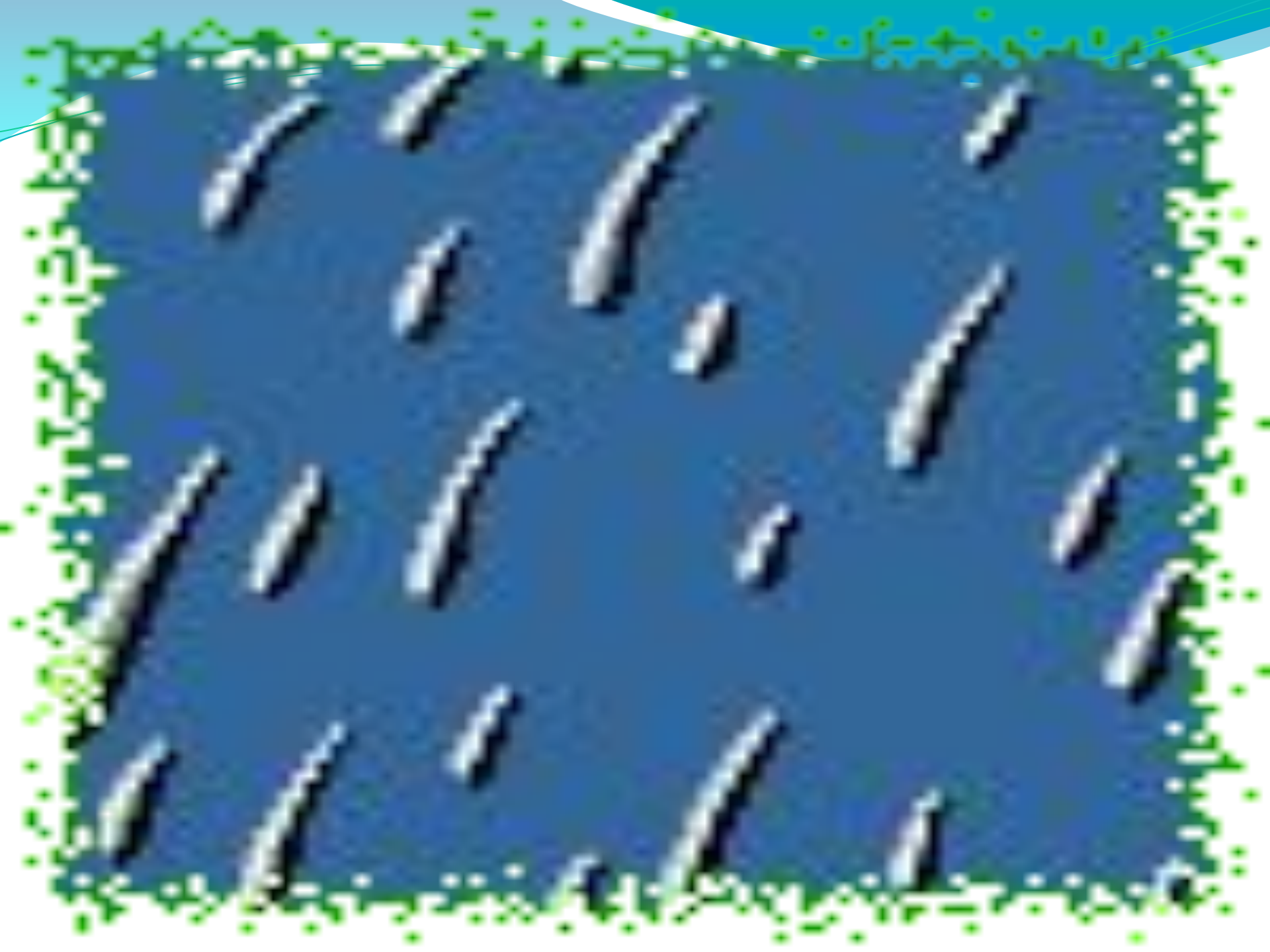

Слагаемое

Слагаемое

Сумма

$$25 + 38$$

$$54 + 29$$

Уменьшаемое
Вычитаемое
Разность

63 – 17

44 - 5

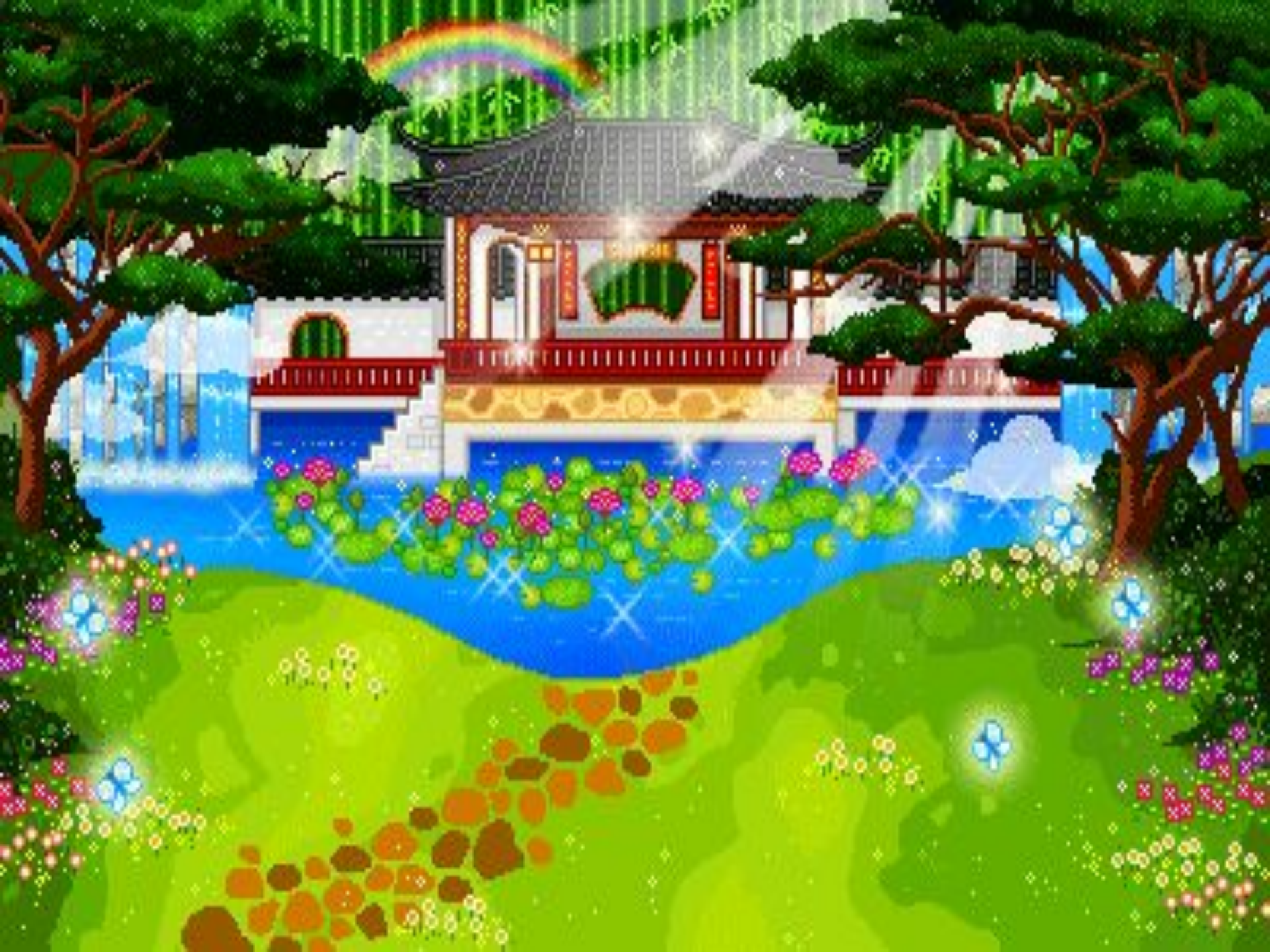

Какое задание было для вас самым интересным?
Какое самым трудным?
Какое самым простым?

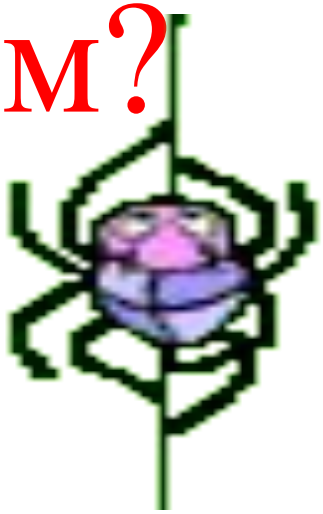

Домашнее задание:

раскрасить рисунок согласно ответам