Занимательная математика

Сколько здесь бабочек и цветков?

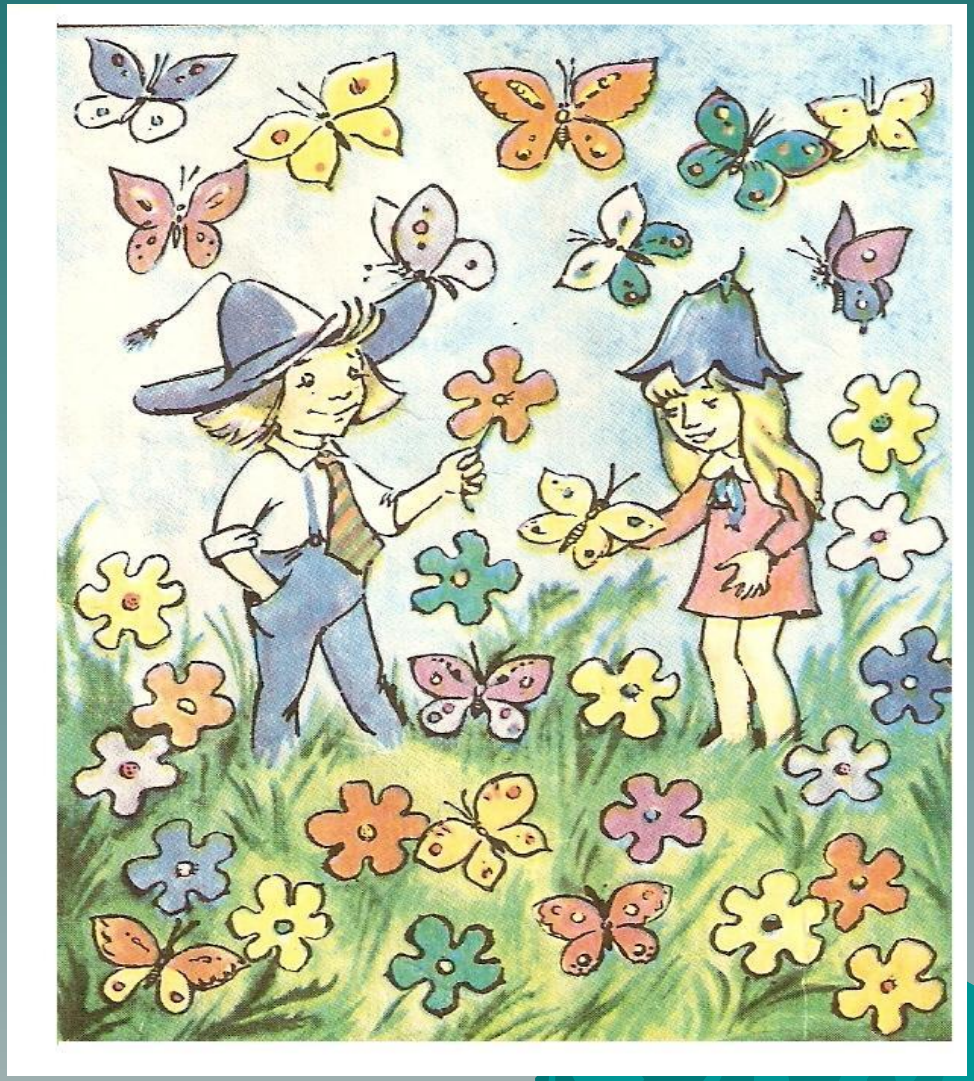

Кого сколько?

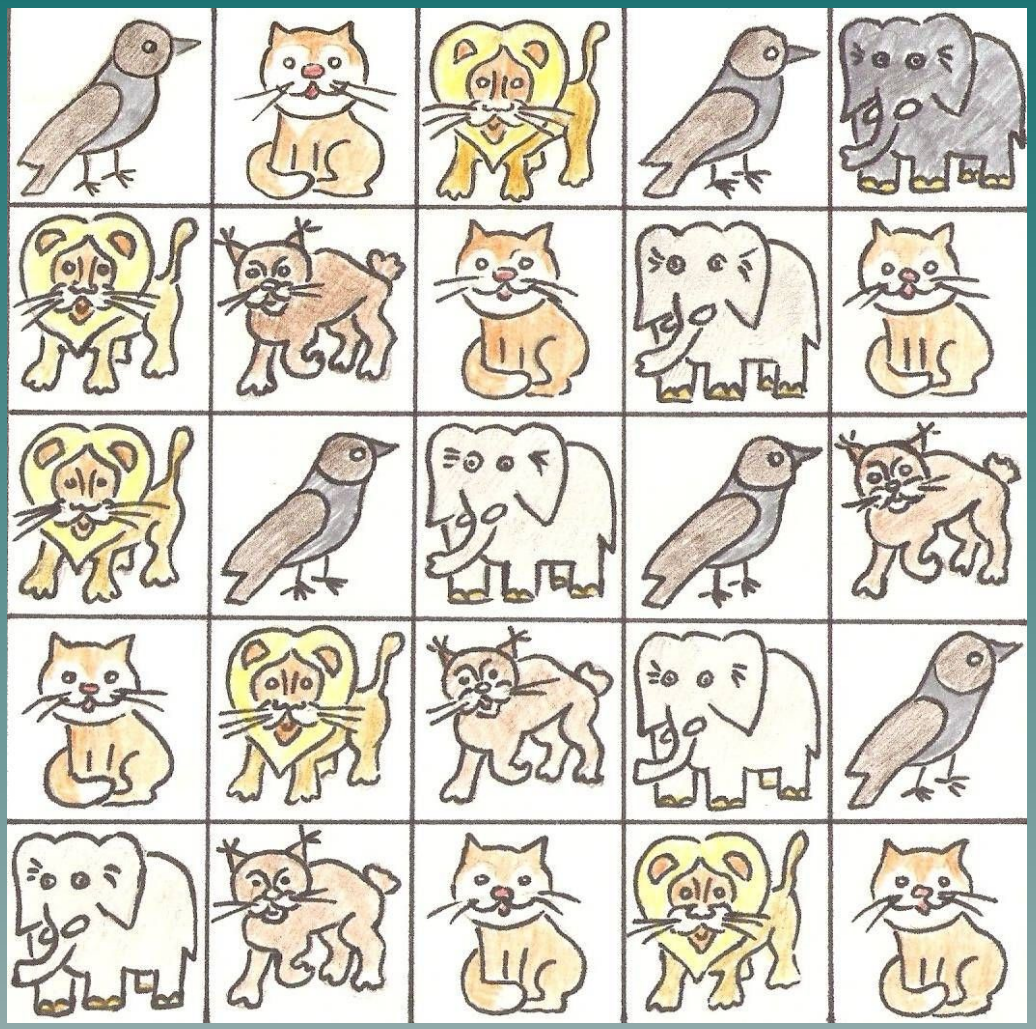

Чем отличаются эти ёлки?

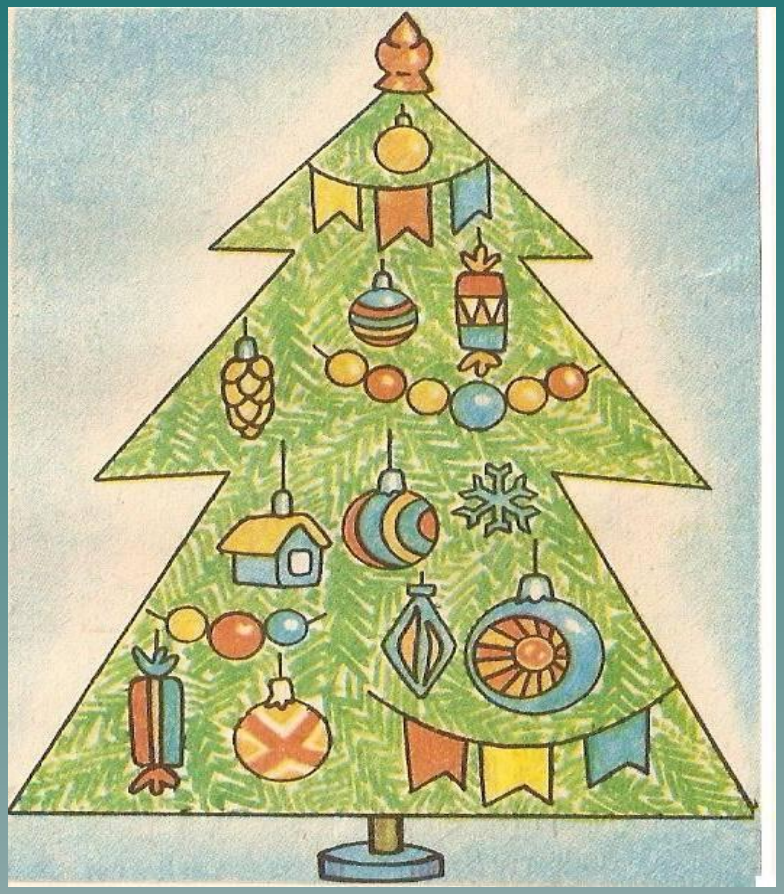

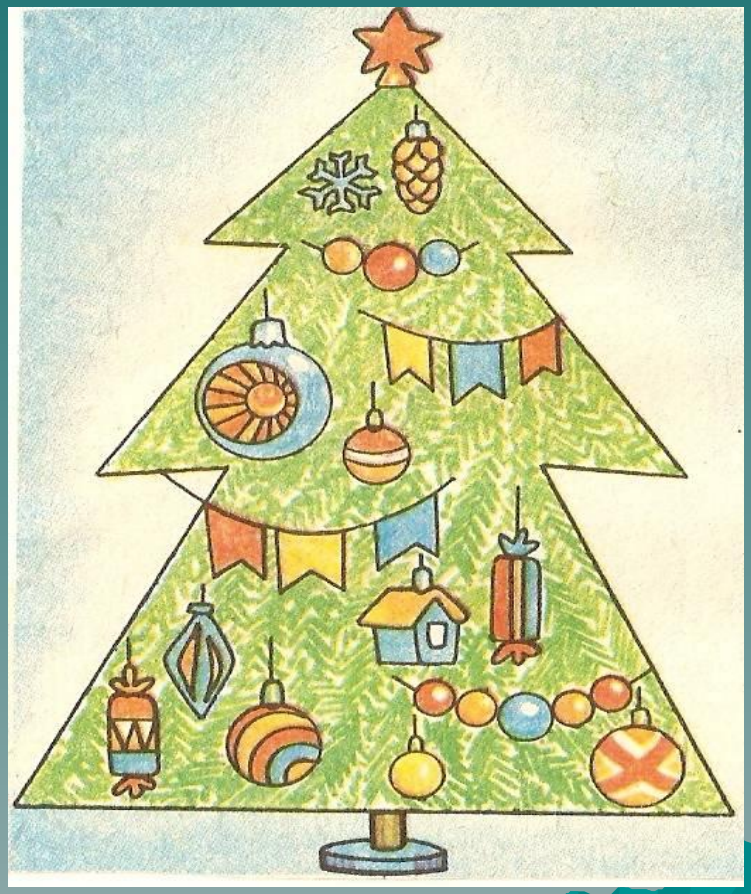

С каких деревьев эти листья?

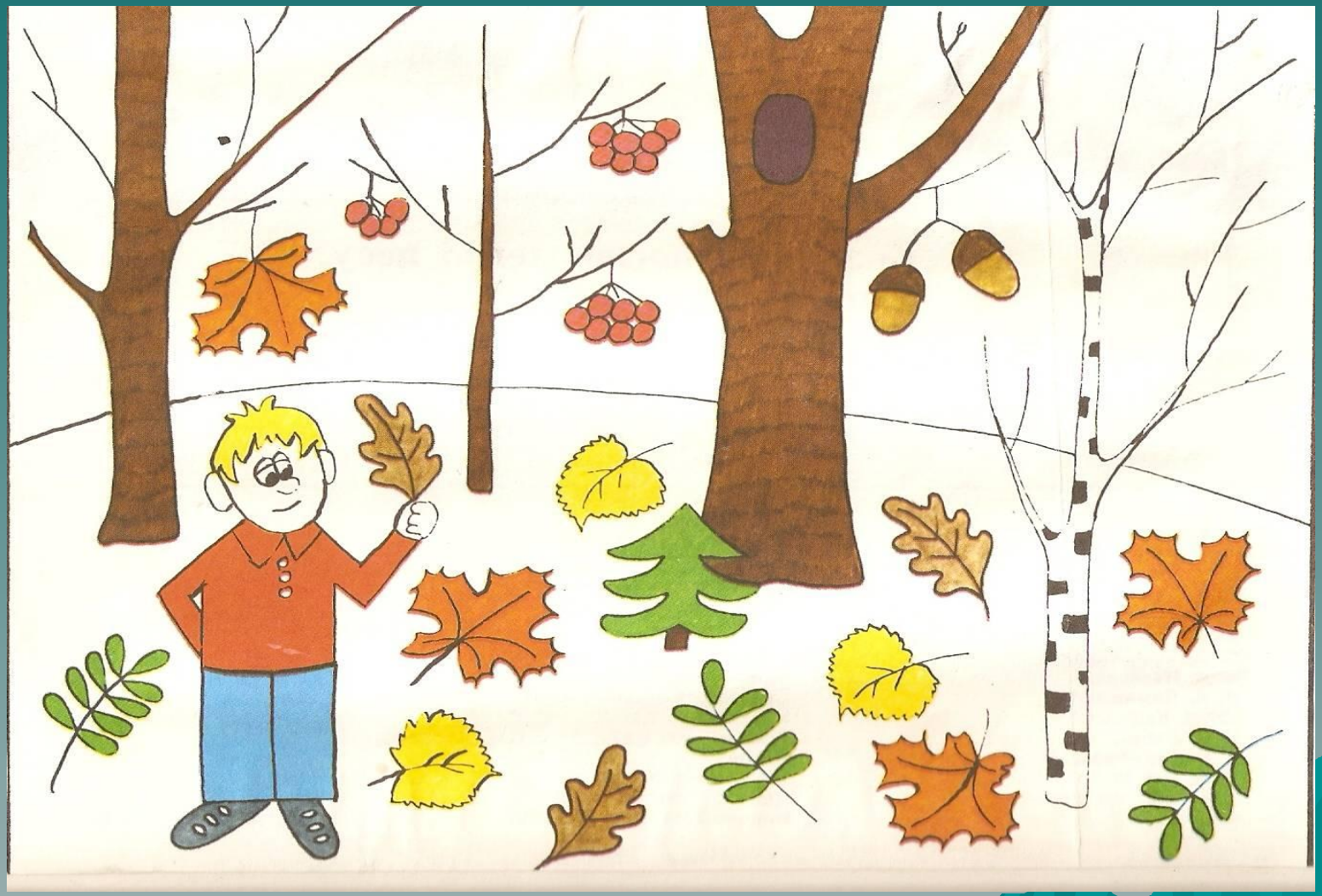

Кто из ребят правильно идёт по шоссе?

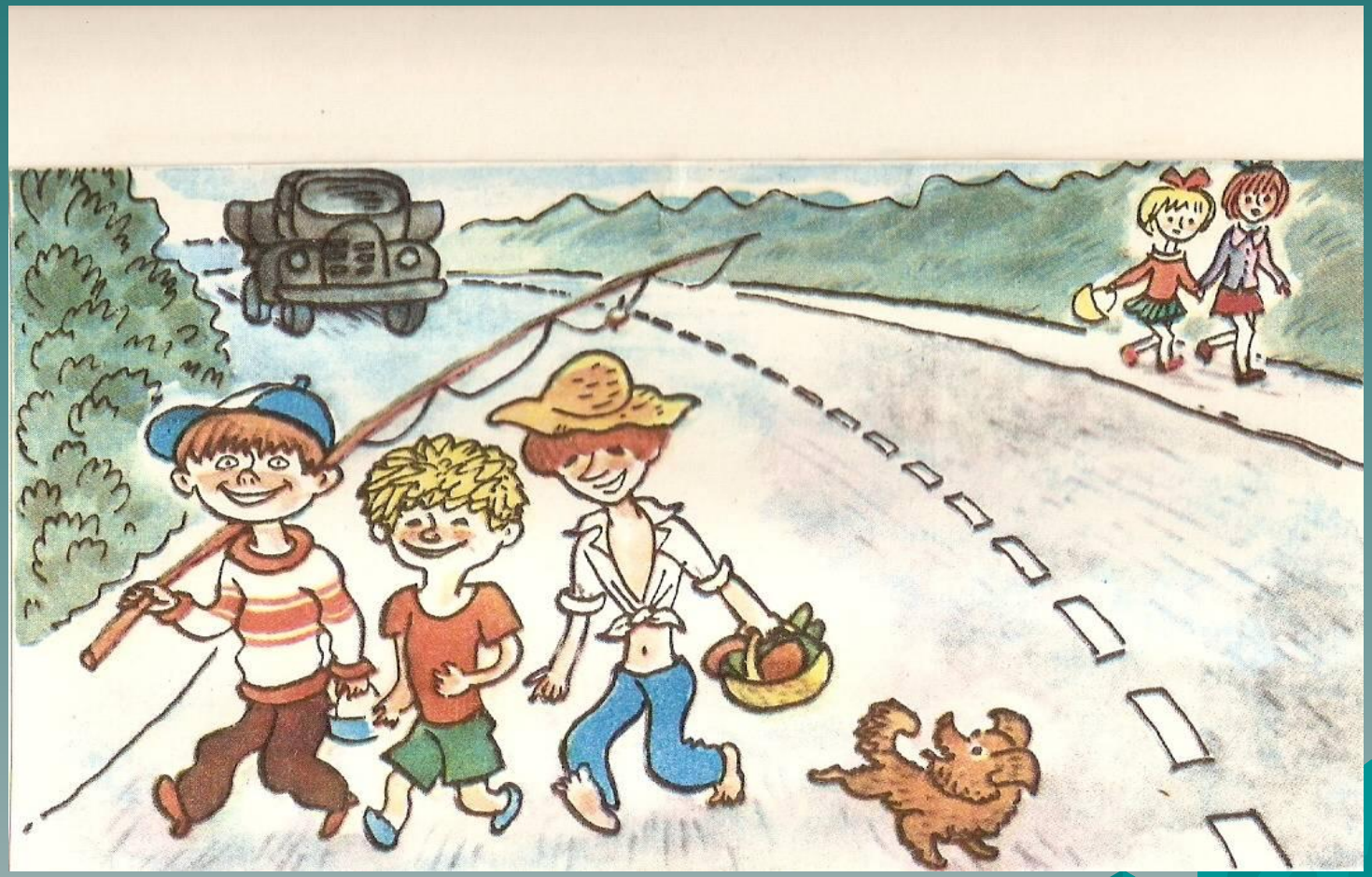

Где тень рыцаря?

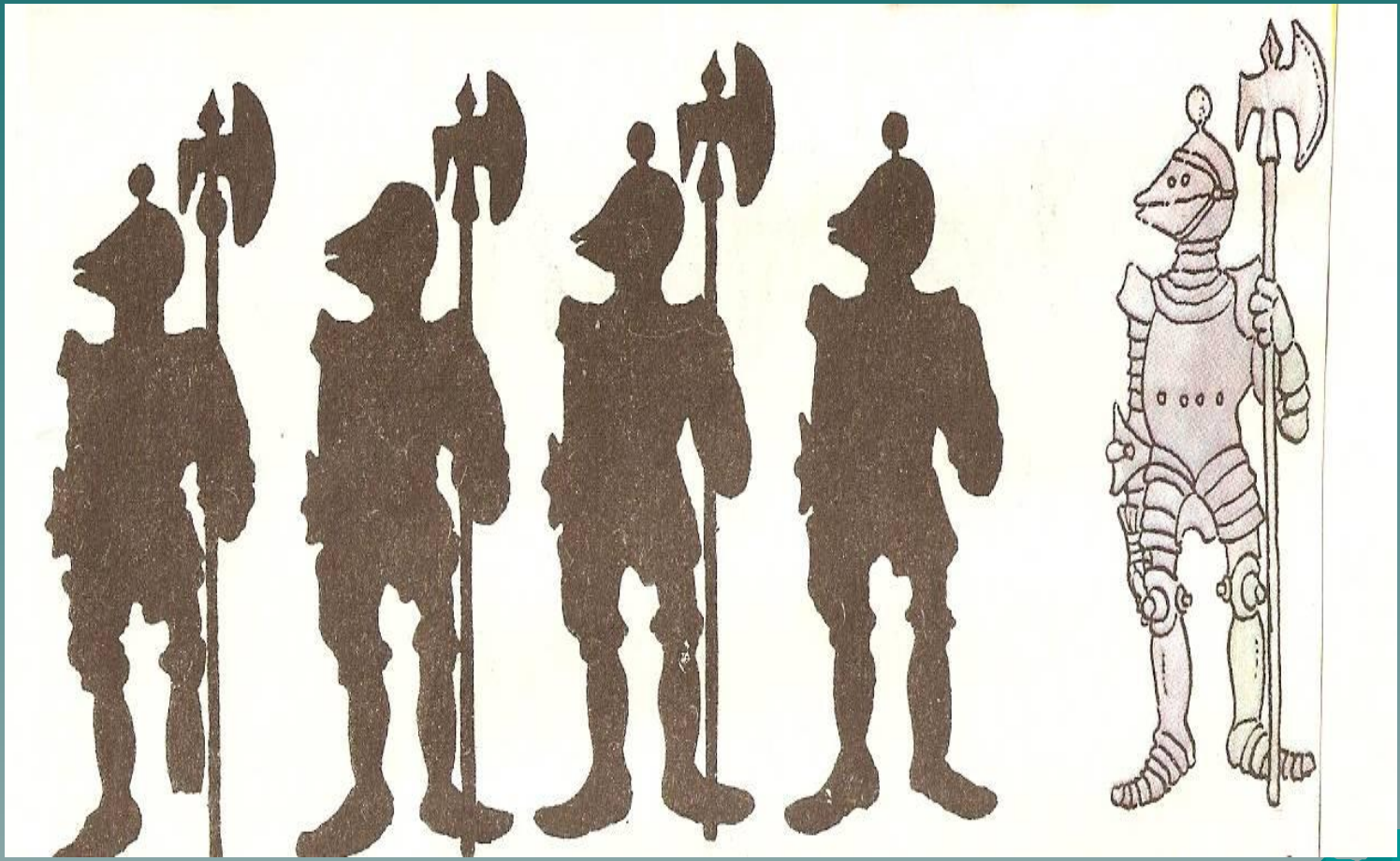

Где хвост ослика?

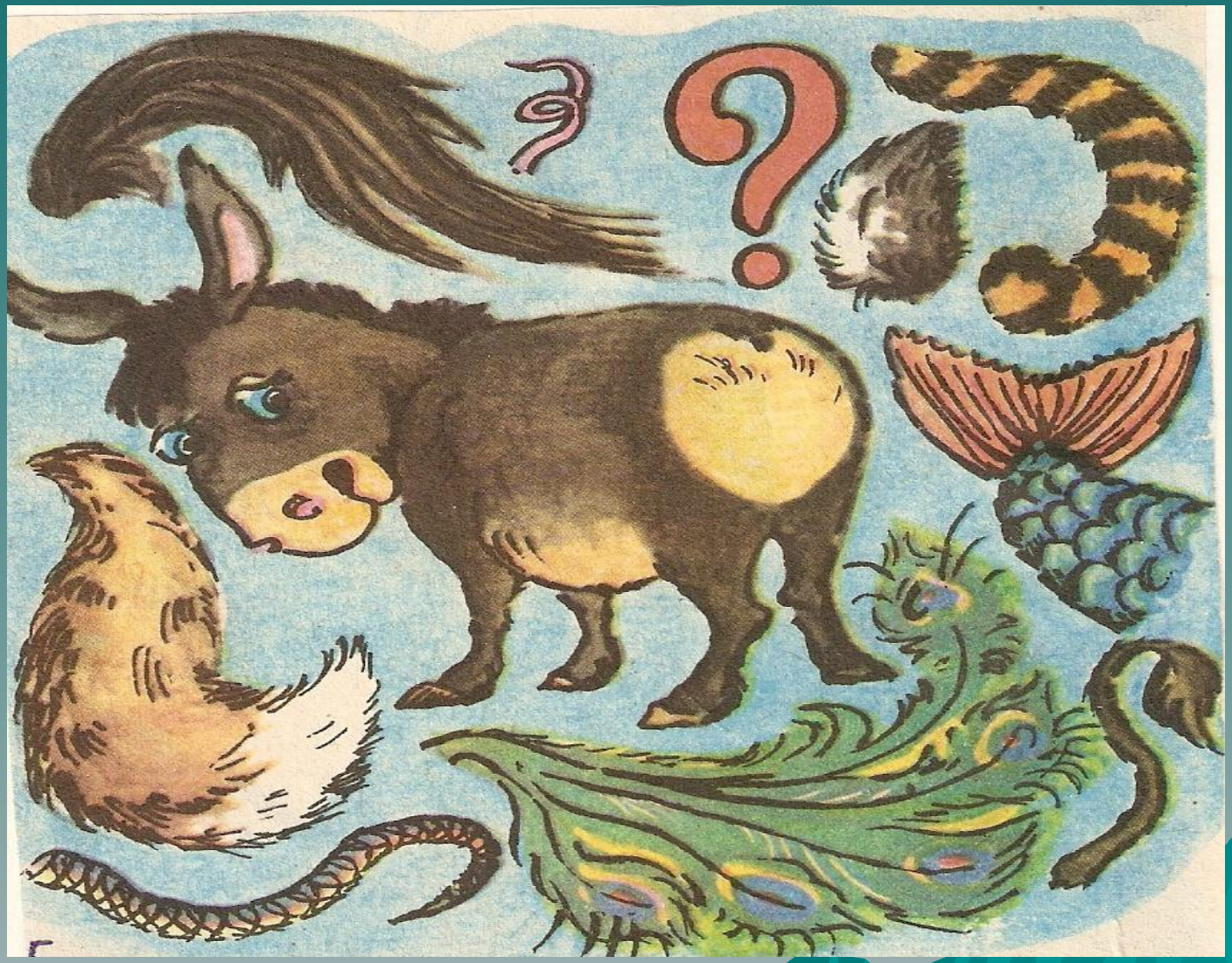

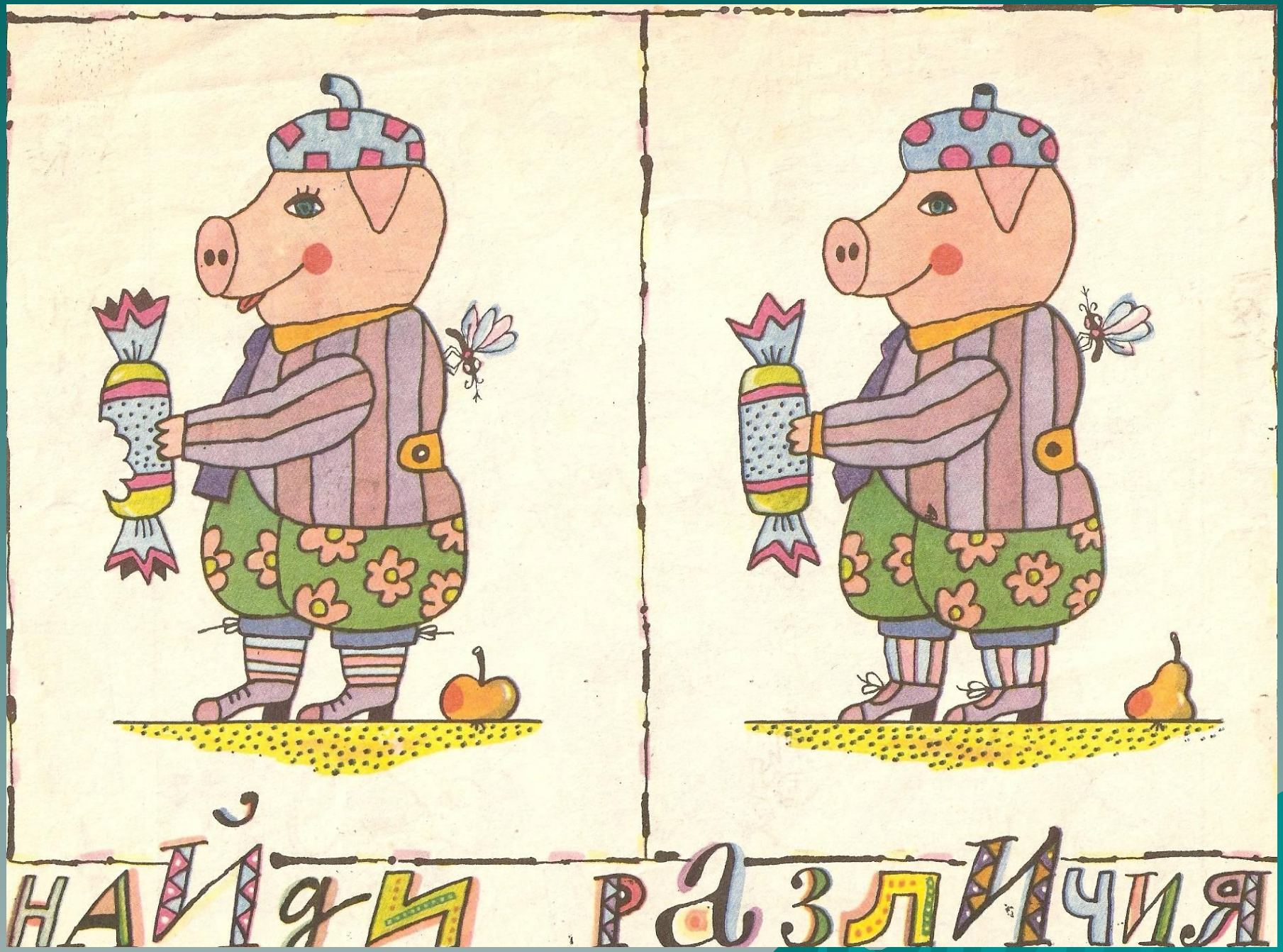
найди различия

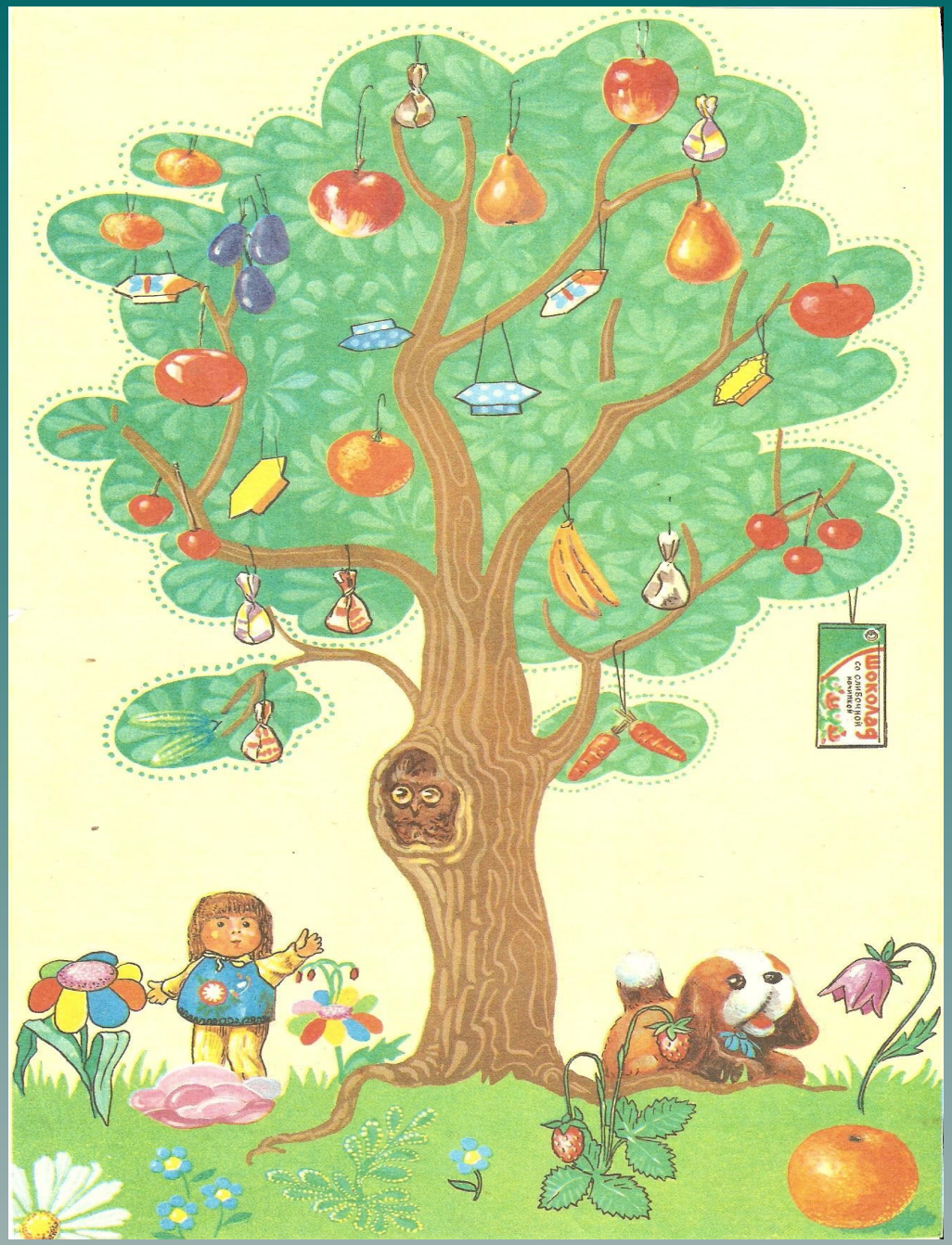

Что напутал художник?

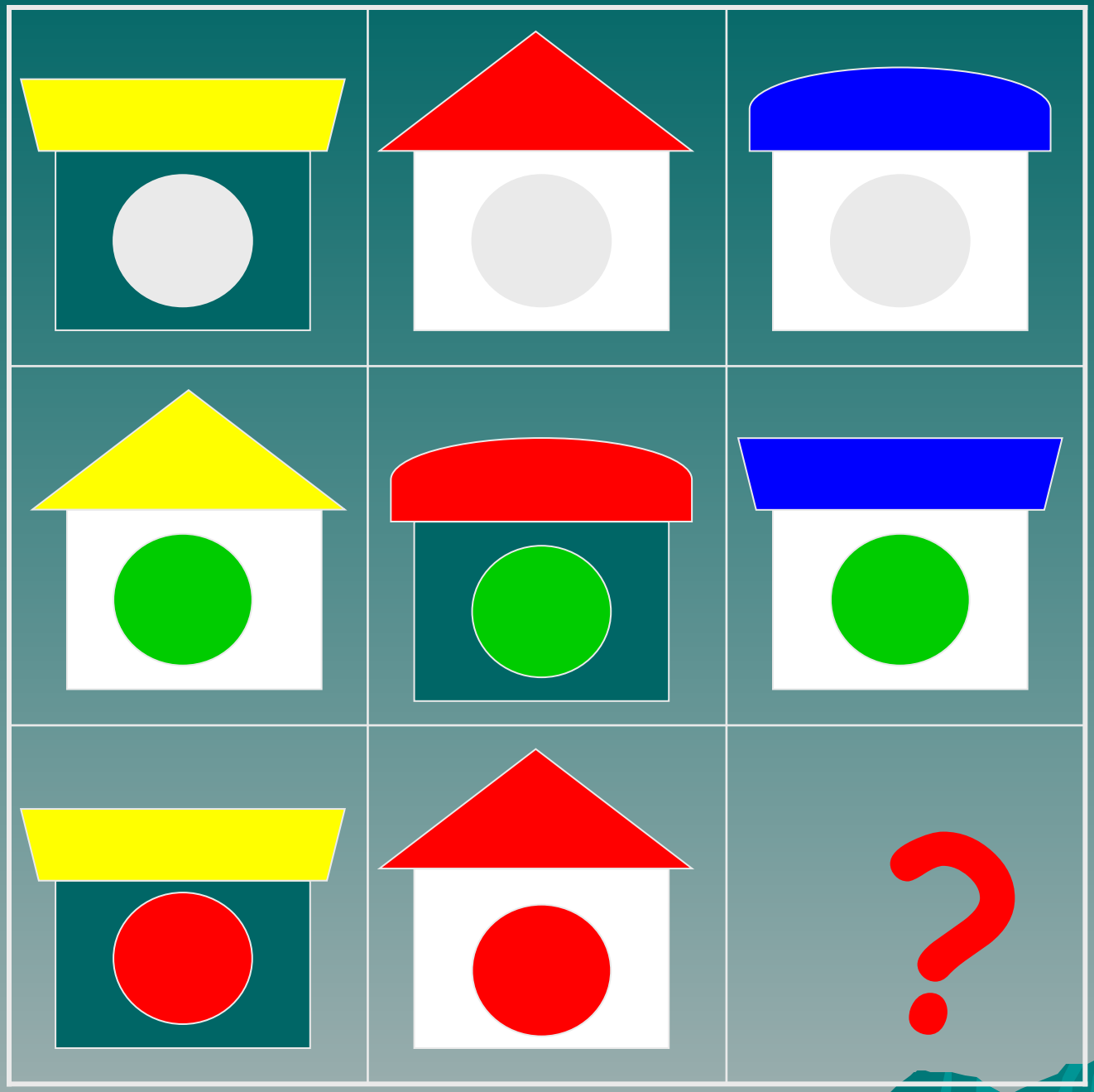

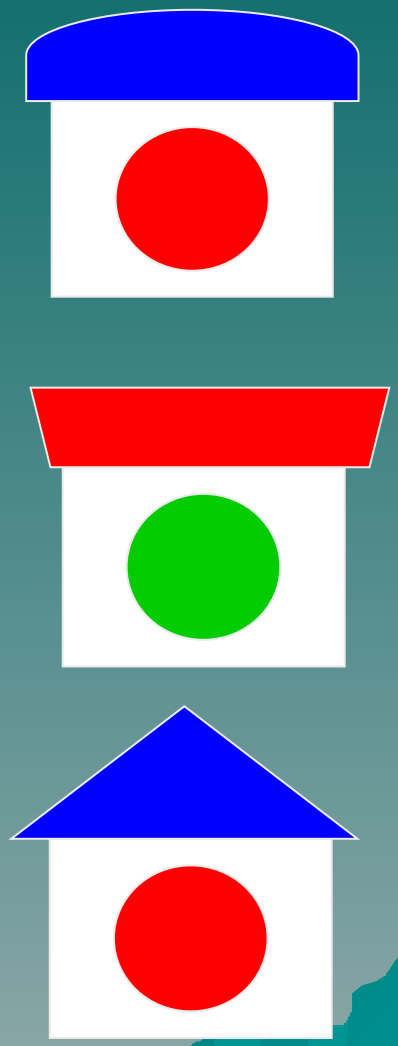

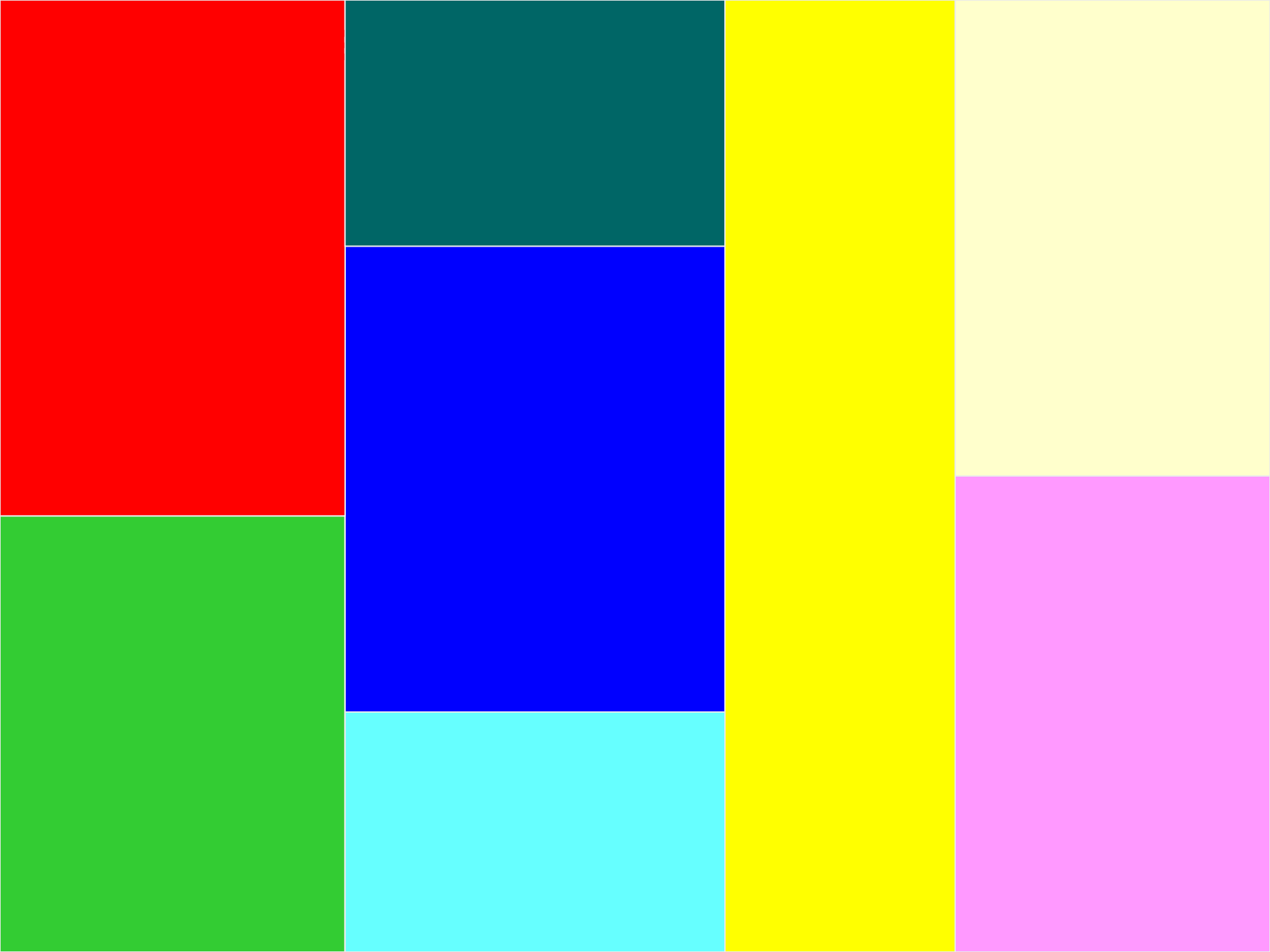

Русская народная сказка «Курочка Ряба»

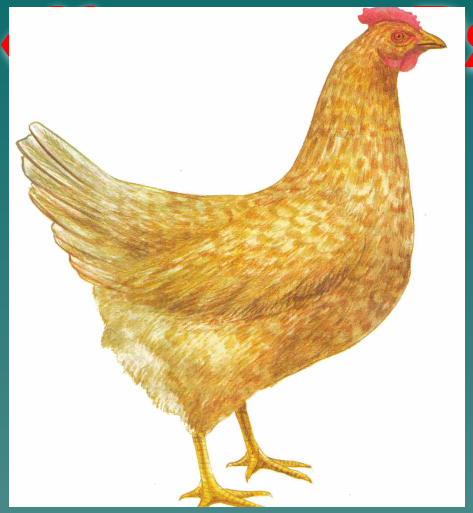

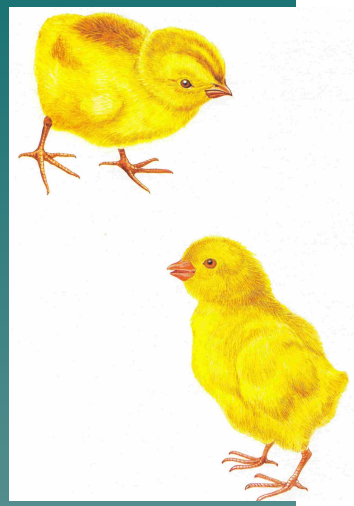

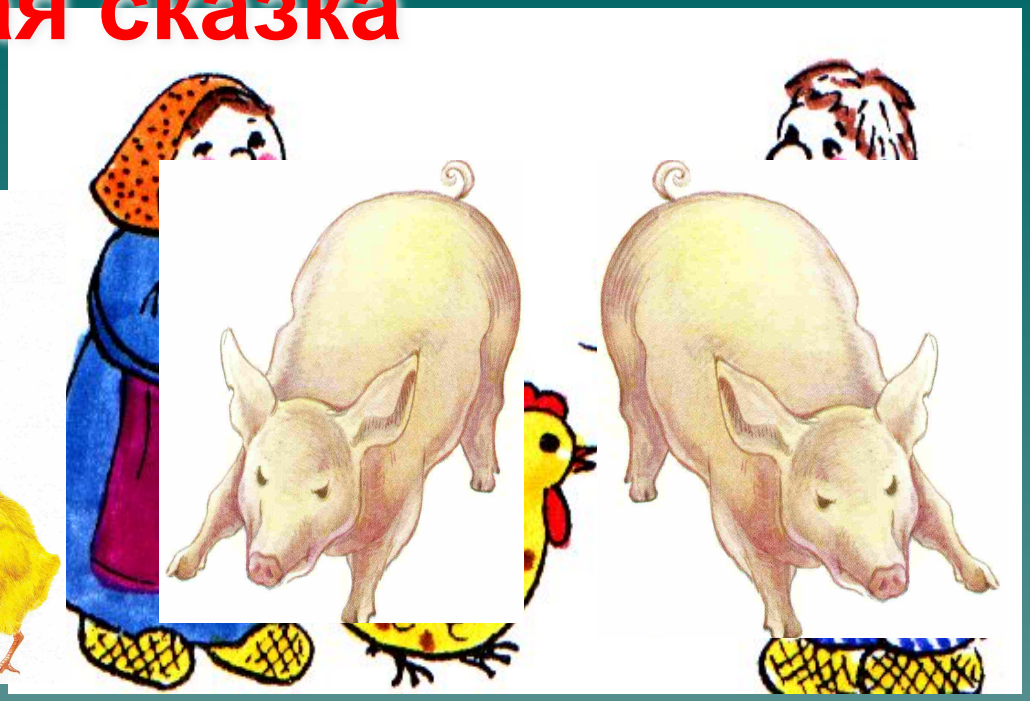

Жили - были дед и баба, и была у них курочка Ряба. Вот только кроме Рябы во дворе гуляли цыплята и поросята. У них всех 5 голов и 14 ног. Как это может быть?

Курочка Ряба + 2 цыплёнка + 2 поросёнка

?

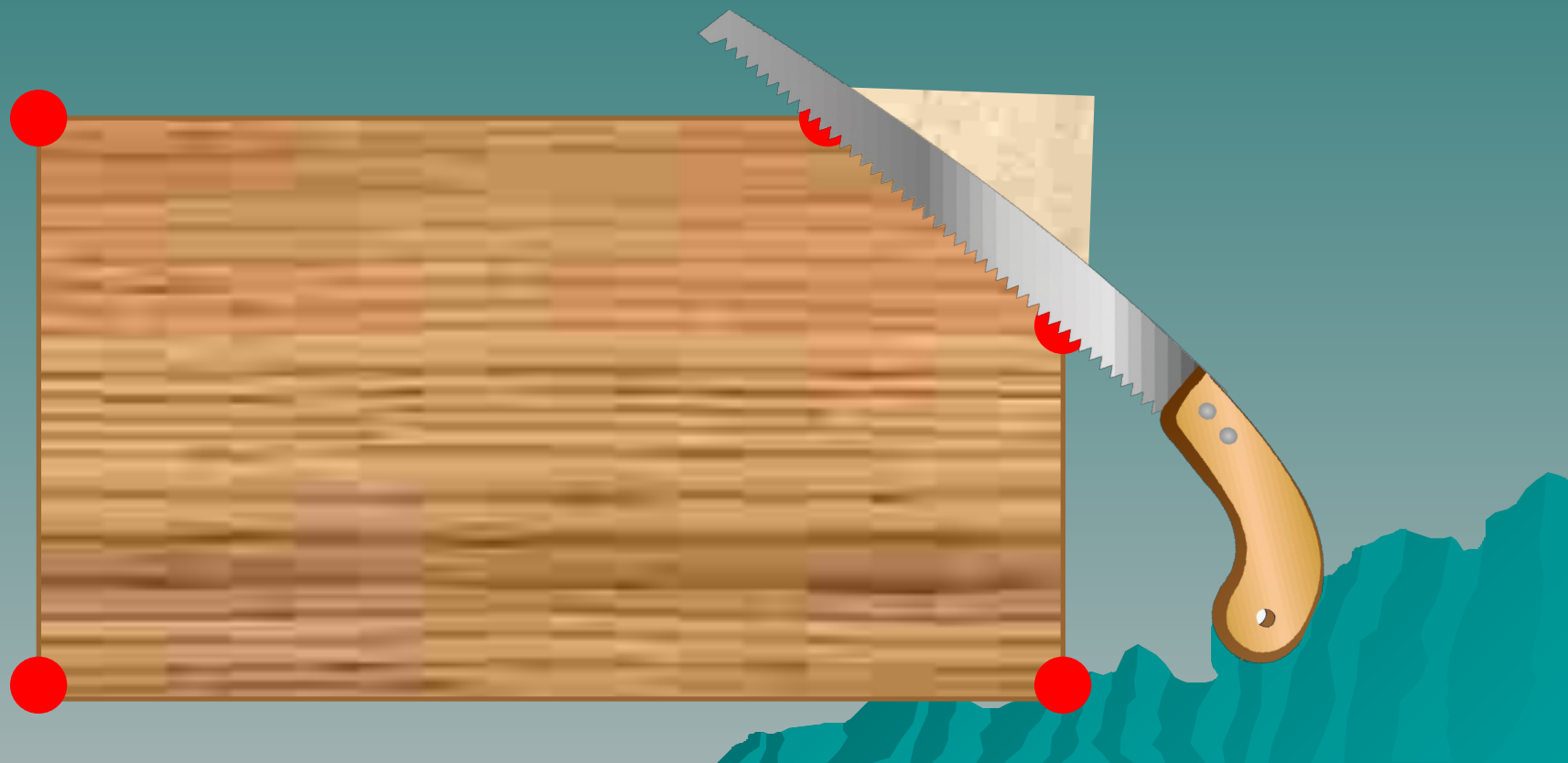

У крышки стола 4 угла. Сколько останется углов, если 1 угол отпилить?

5 УГЛОВ

Русская народная сказка «Царевна-лягушка»

Иван-царевич отправился ради меня прямо из болота за тридевять земель.

Тридевять – это сколько?

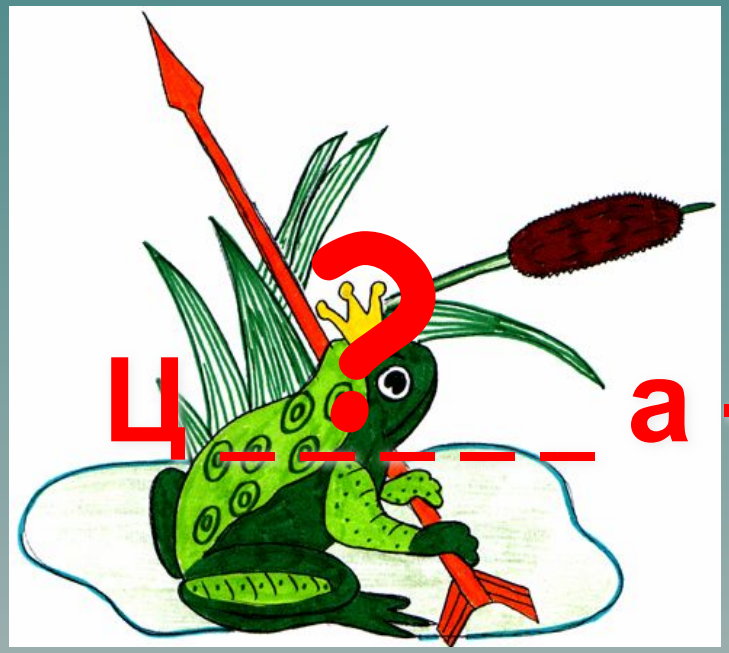

Ц _ _ _ _ _ а – л _ _ _ _ _ а

?

Русская народная сказка «Царевна-лягушка»

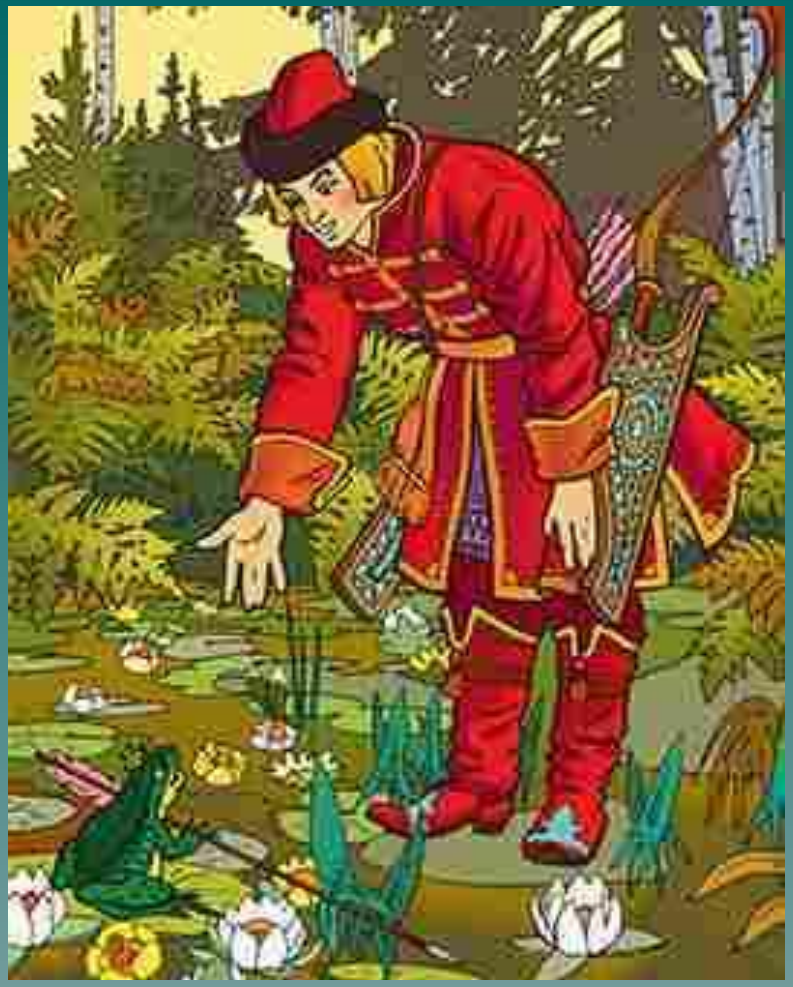

$3 \cdot 9 = 27$ (земель)

Русская народная сказка
«Волк и семеро козлят»

2 1

$7 + 7 : 7 = 8$

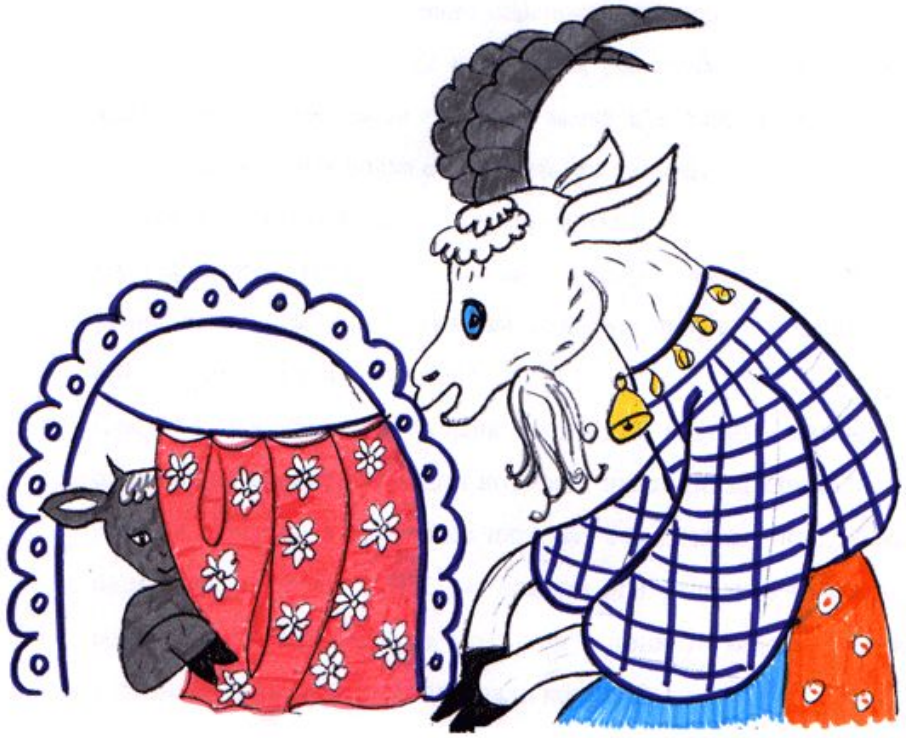

Сколько будет 7 плюс 7 разделить на 7?

ли100к

100п

100л