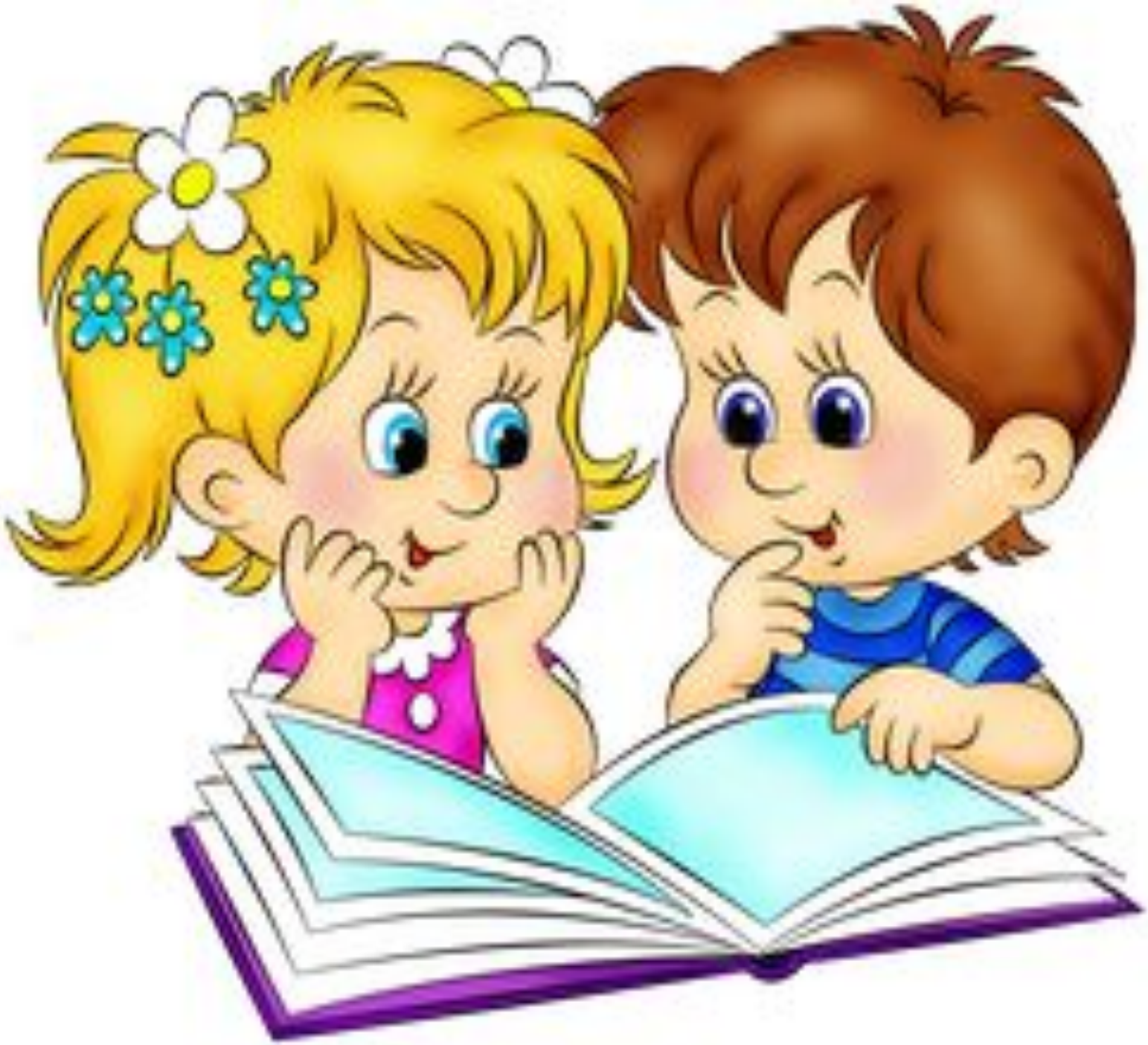

Первый раз в первый класс

РАЗ, ДВА, ТРИ,
СЛУШАЙ И
СМОТРИ!

ТРИ, ДВА, РАЗ,
МЫ НАЧНЁМ
СЕЙЧАС!

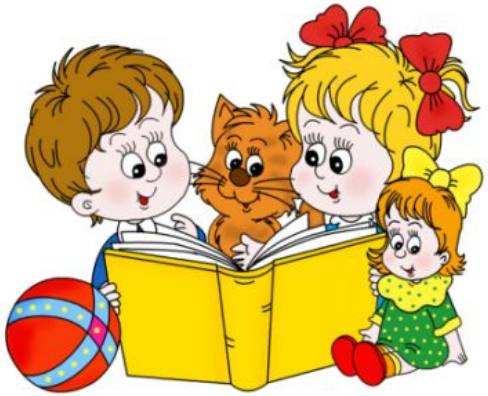

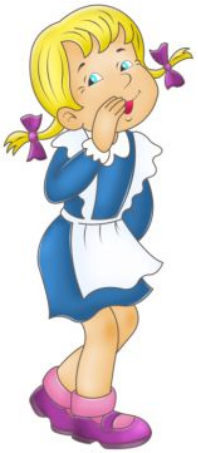

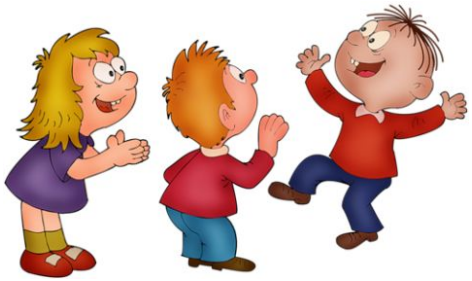

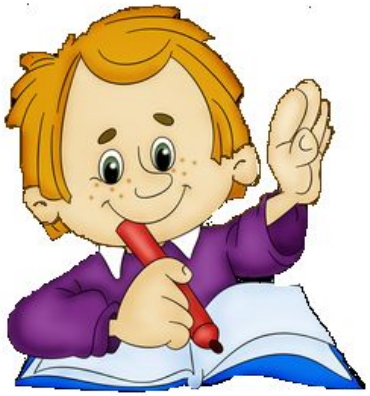

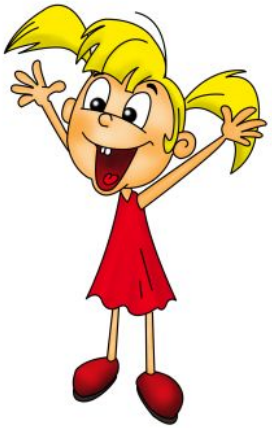

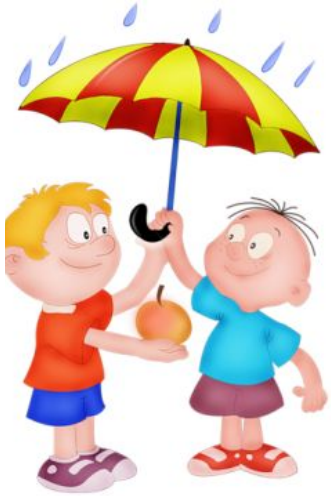

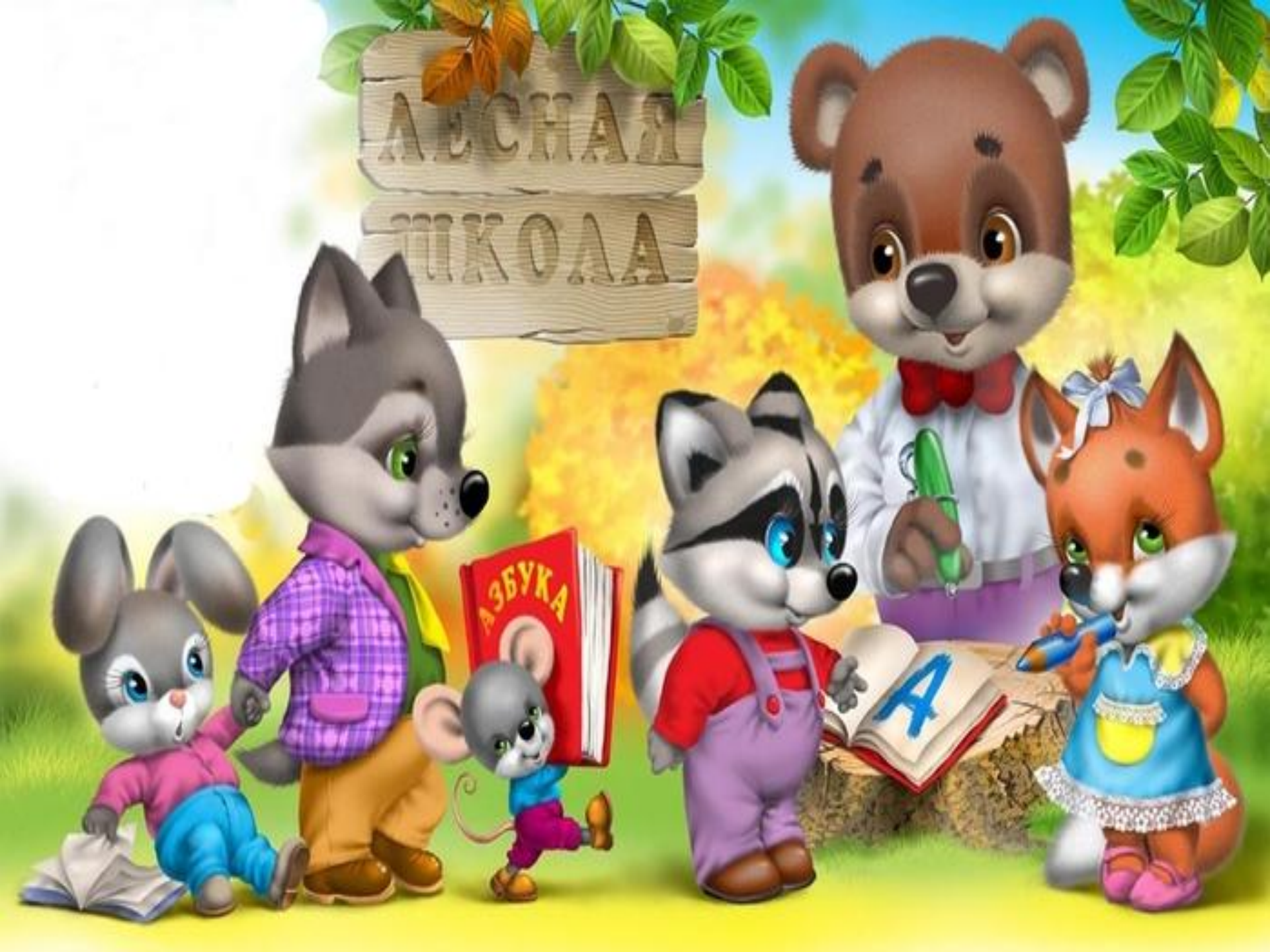
ЛЕСНАЯ
ШКОЛА
АЗБУКА
А

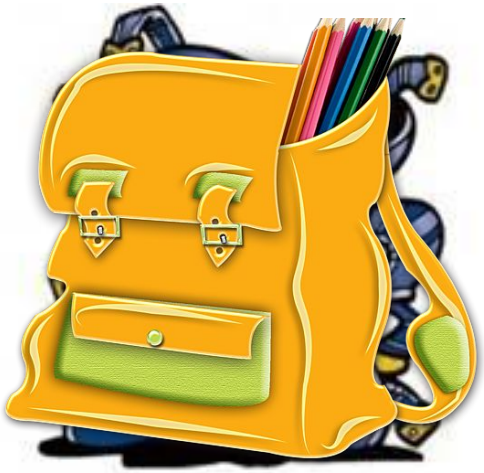

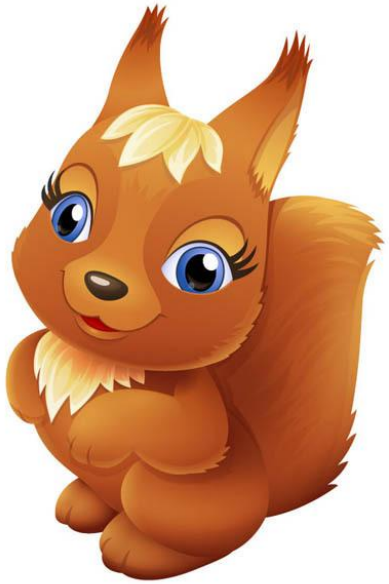

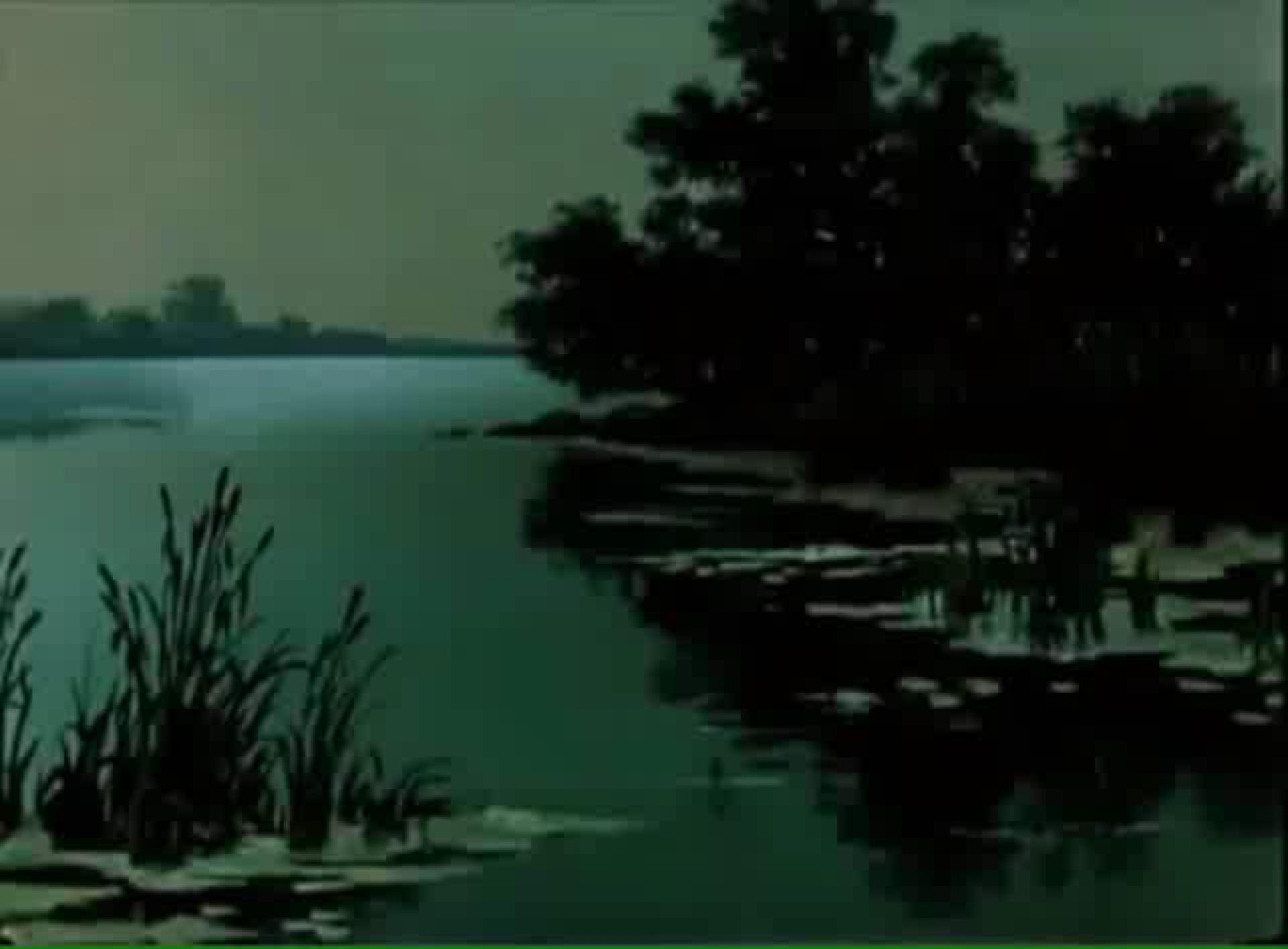

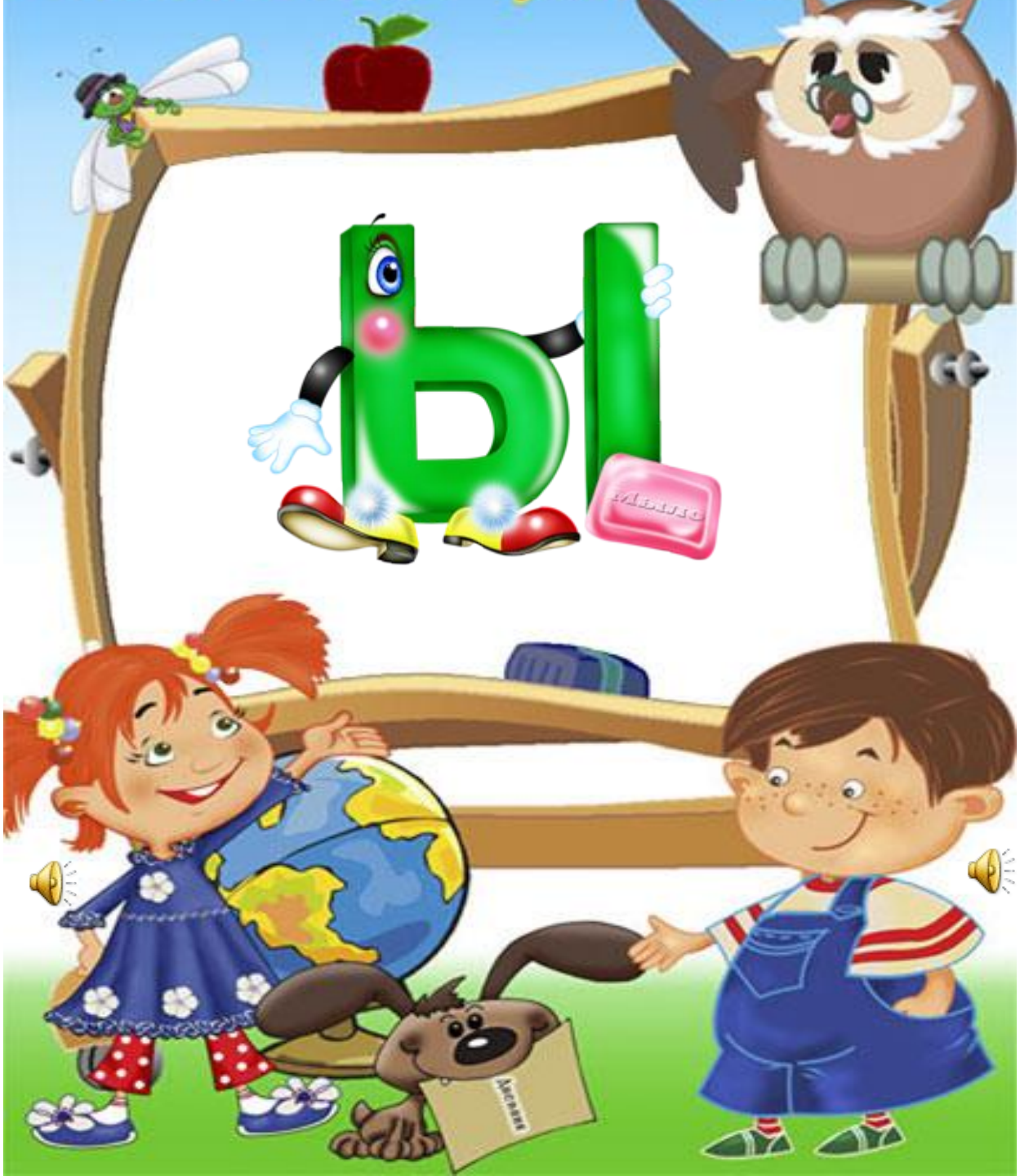
bl

Ы

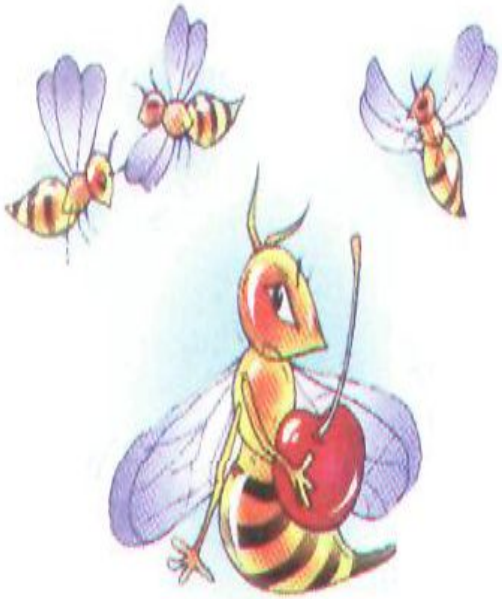

сы	мы
ры	ры
мы	сы

о-са	шар	ра-ма	сом	шар
о-сы	ша-ры	ра-мы	со-мы	сыр

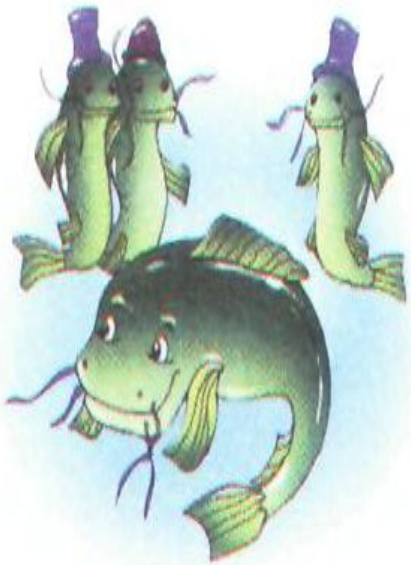

У о-сы у-сы.
У со-ма у-сы.
У Ро-мы шар.
У Му-ры ша-ры.

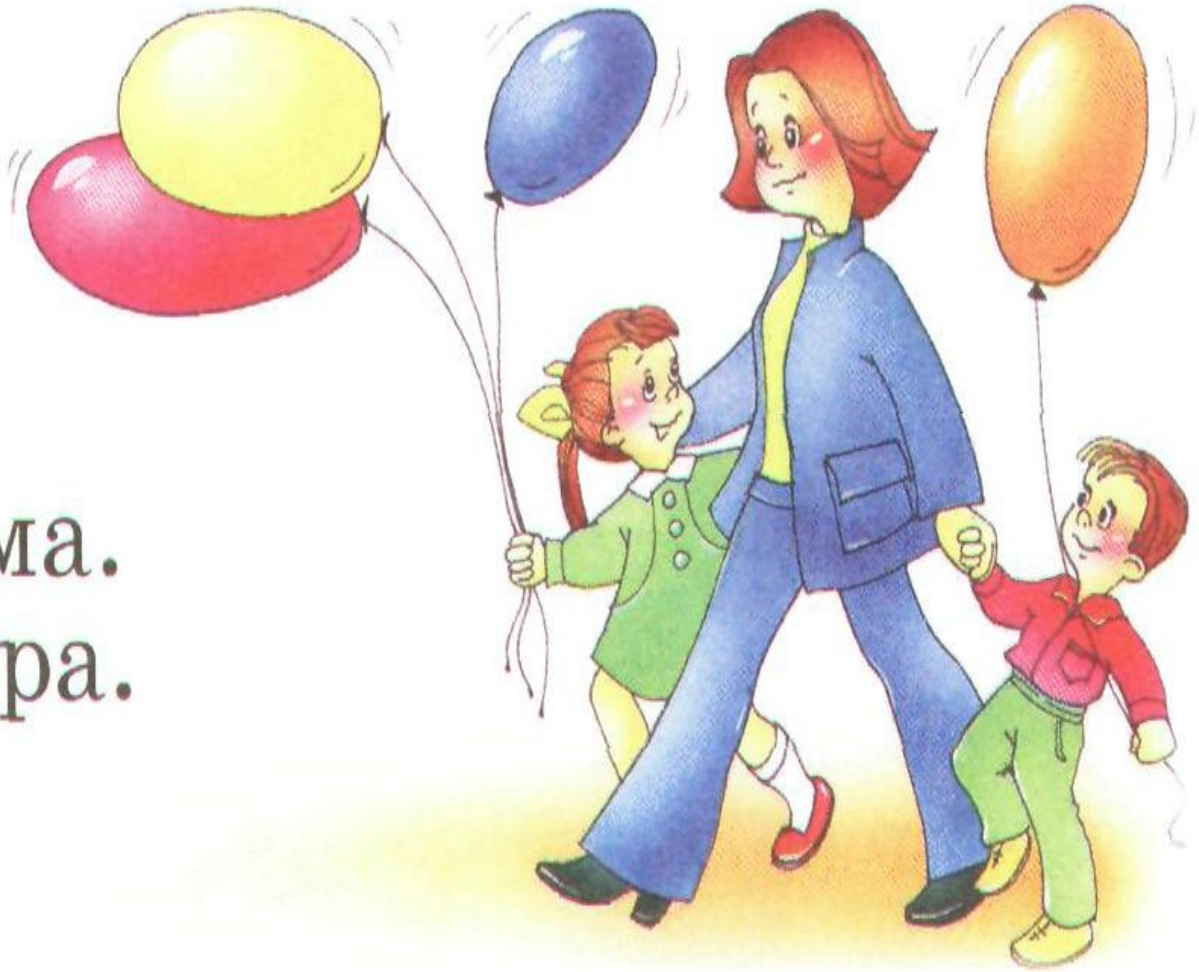

У ма-мы Ро-ма.
У ма-мы Му-ра.
Мы у ма-мы.

о-сы	ша-ры	сы-ры	ра-ма	хор
о-са	шар	сыр	ра-мы	хо-ры

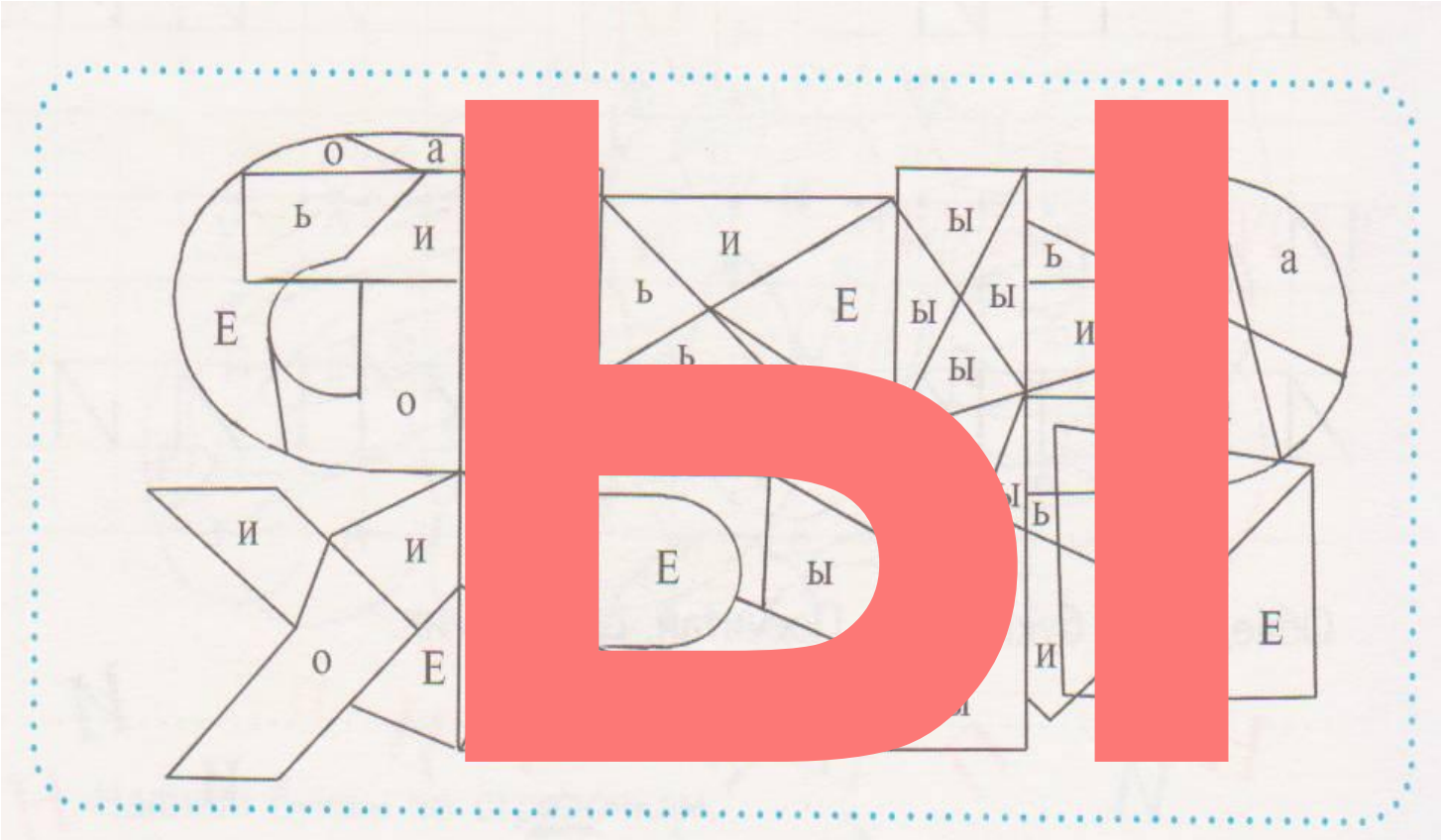
Ы

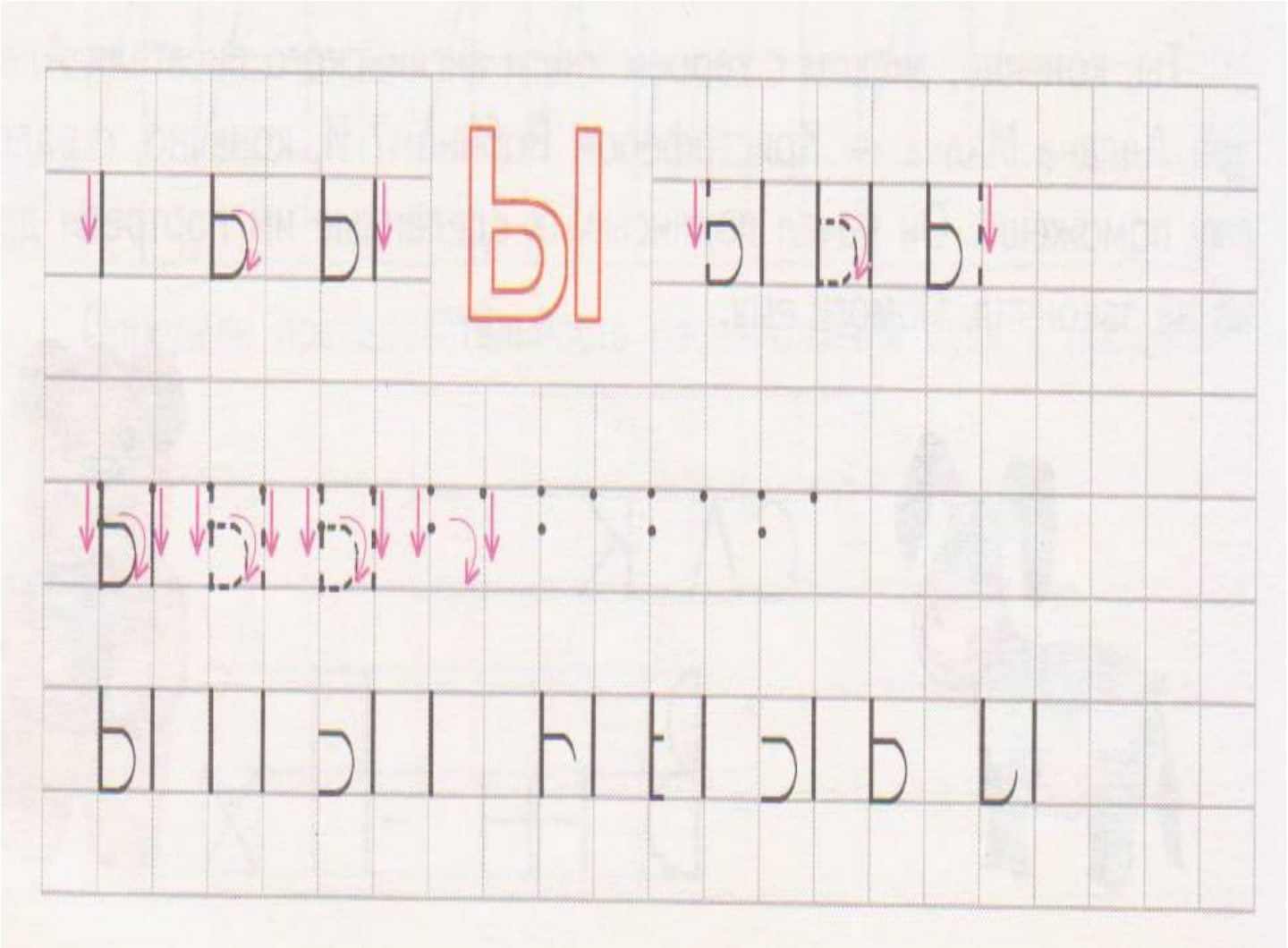

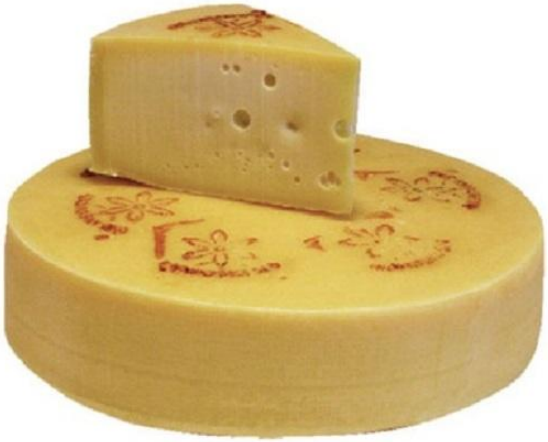

сыр

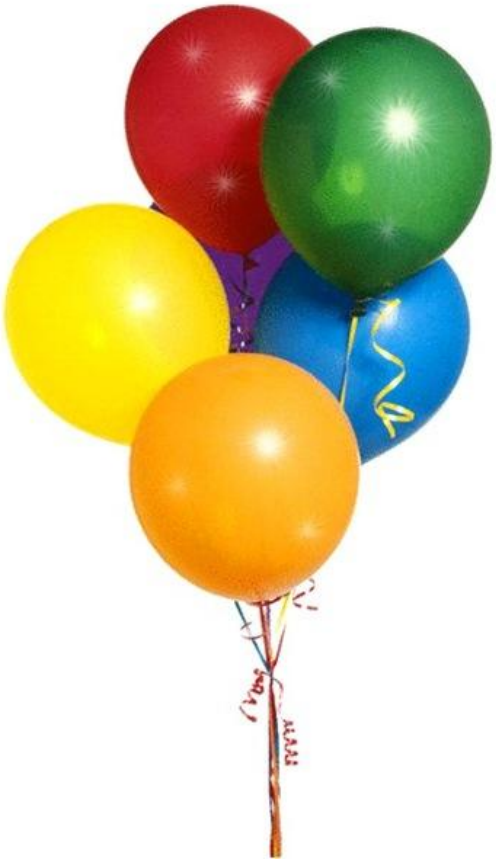

шары

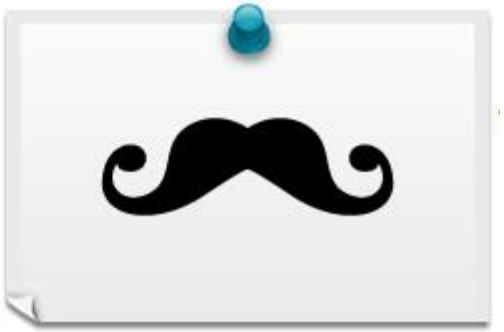

усы

Физминутка

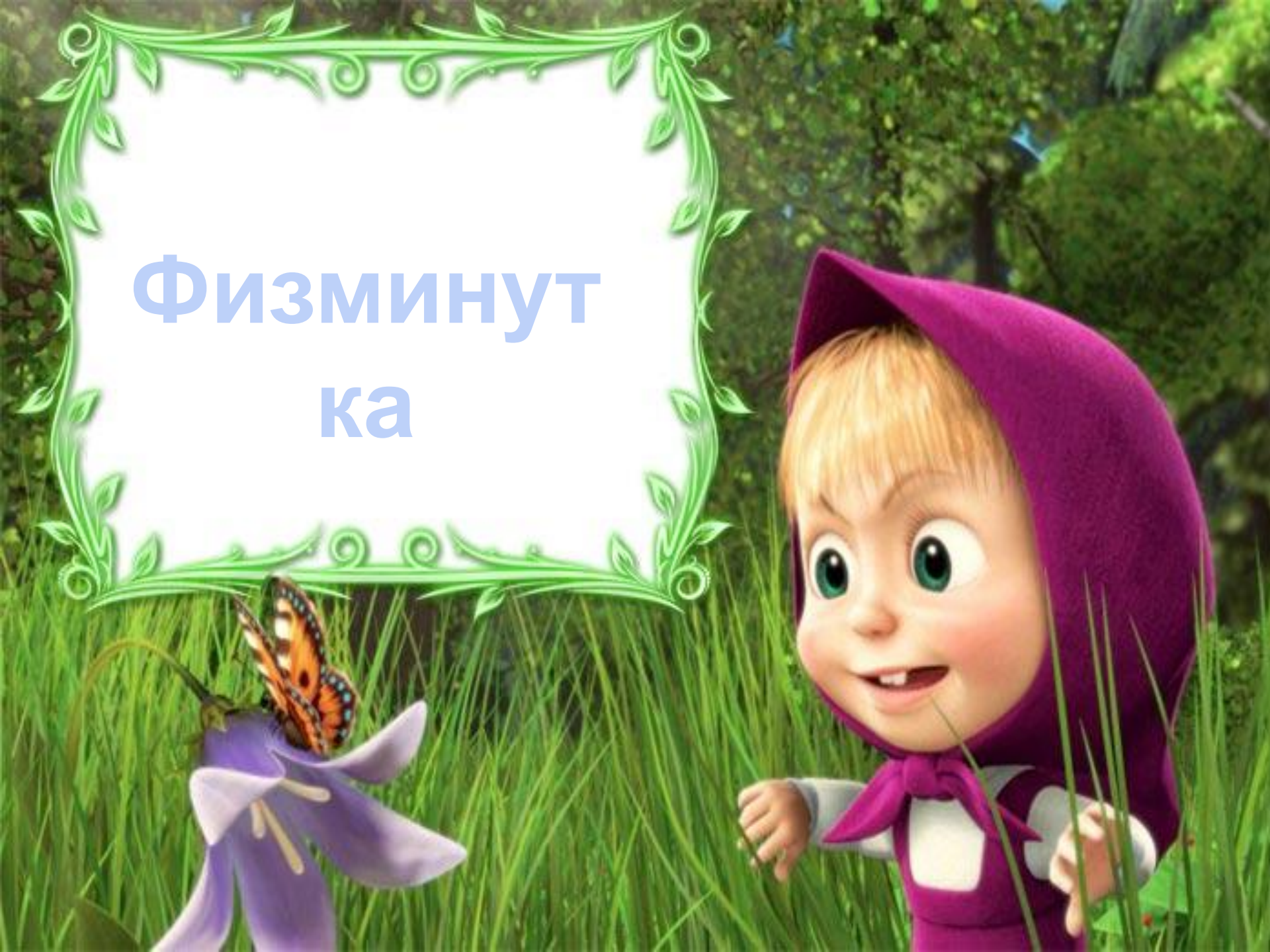

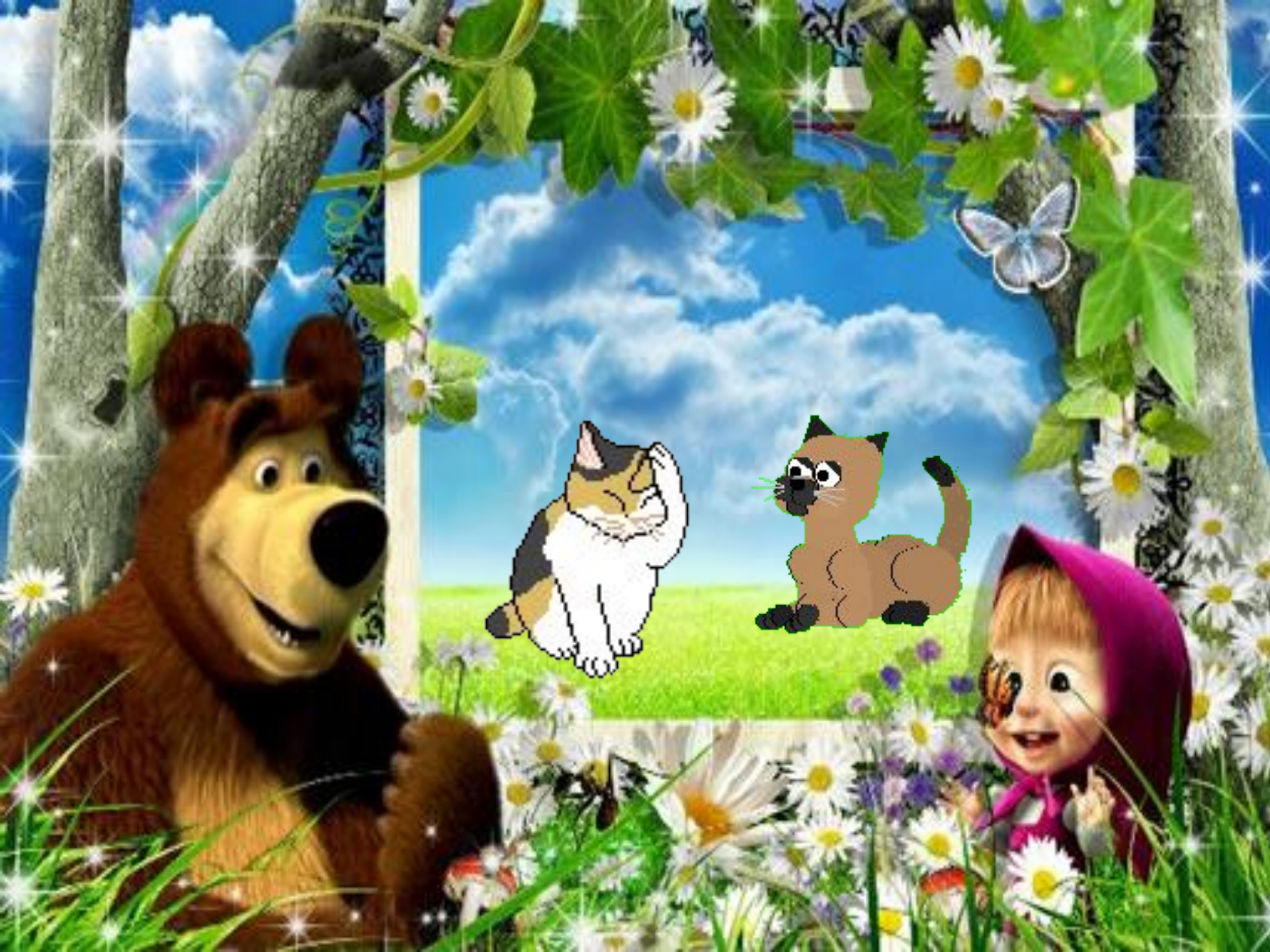

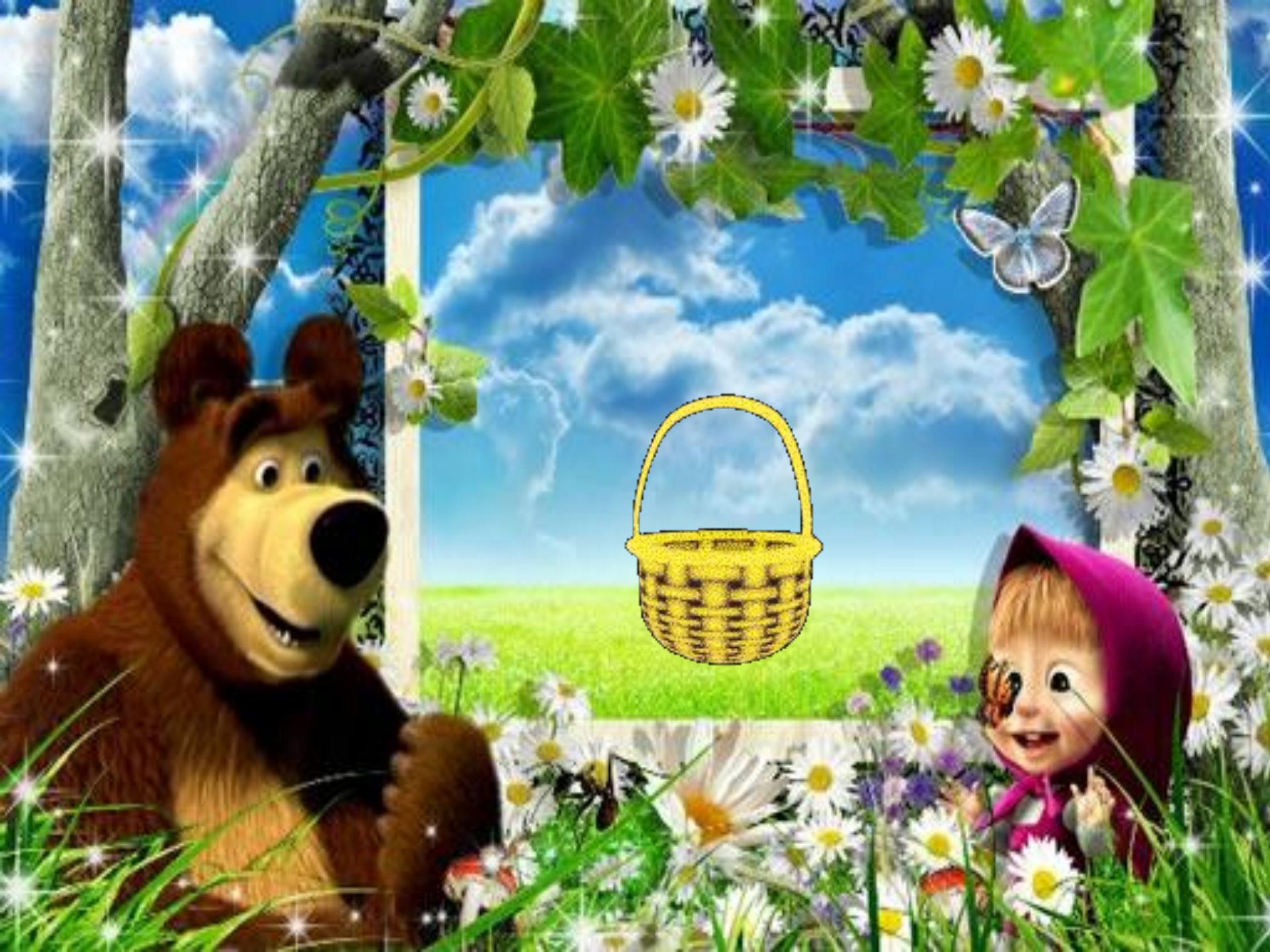

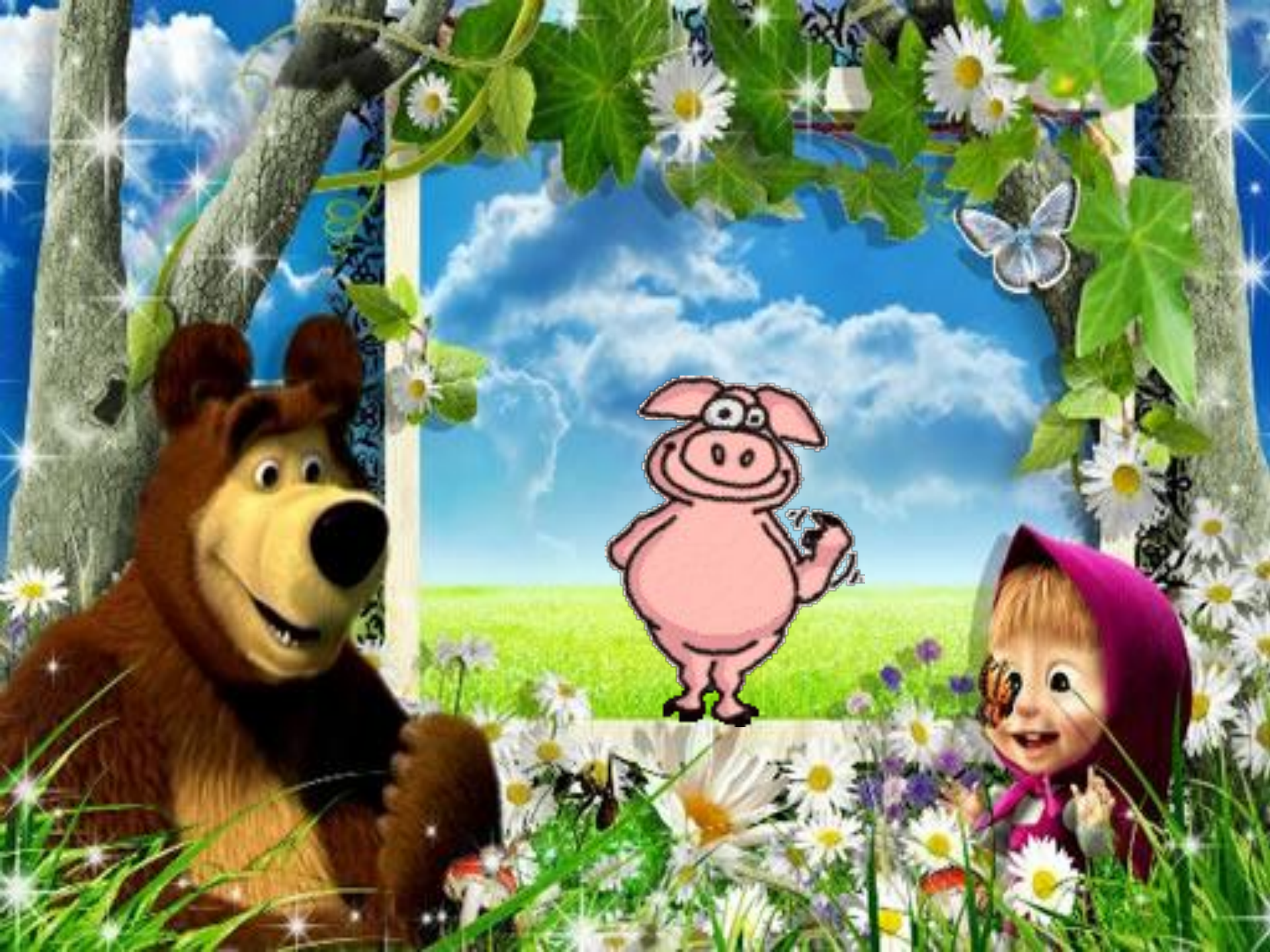

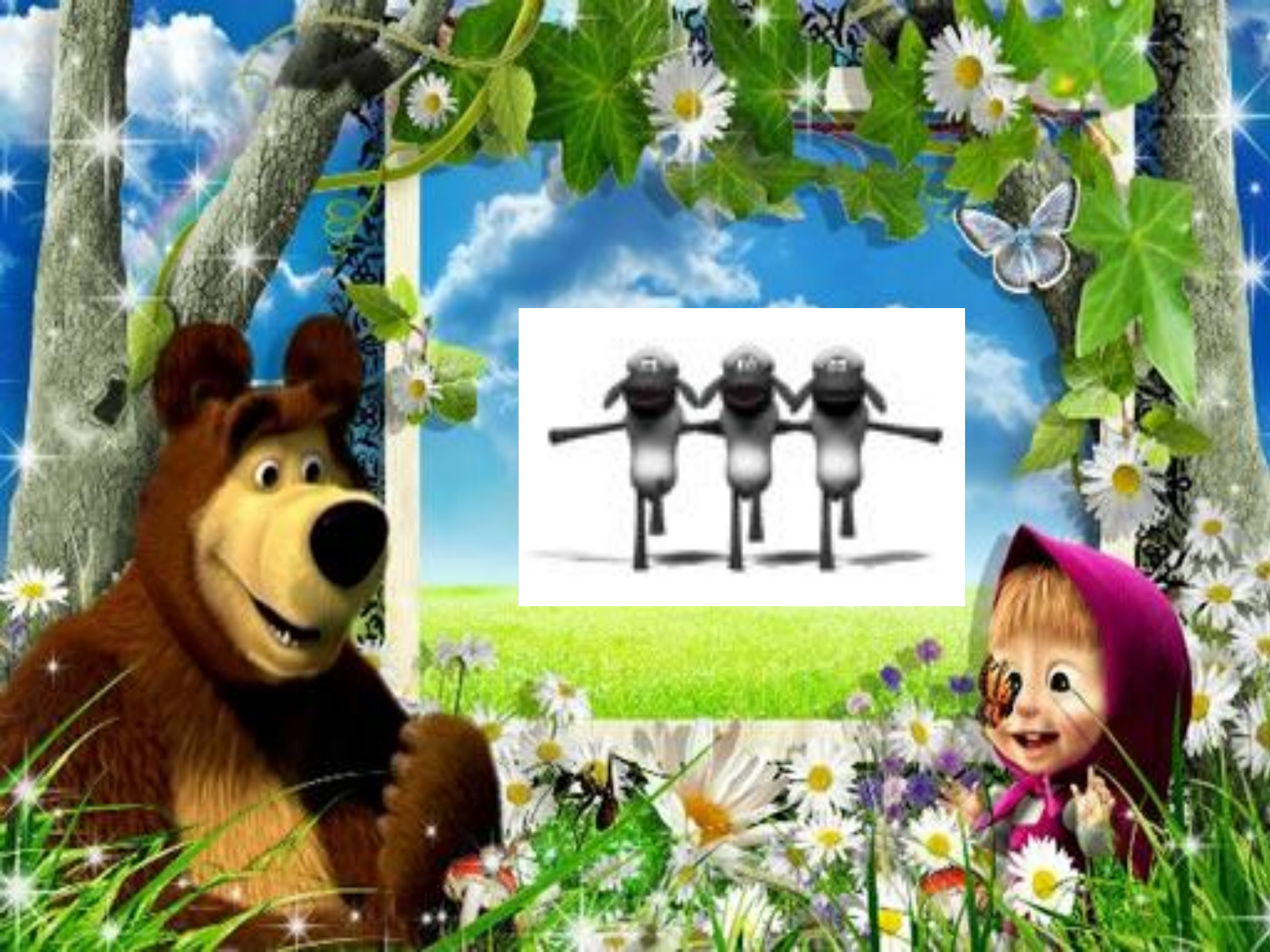

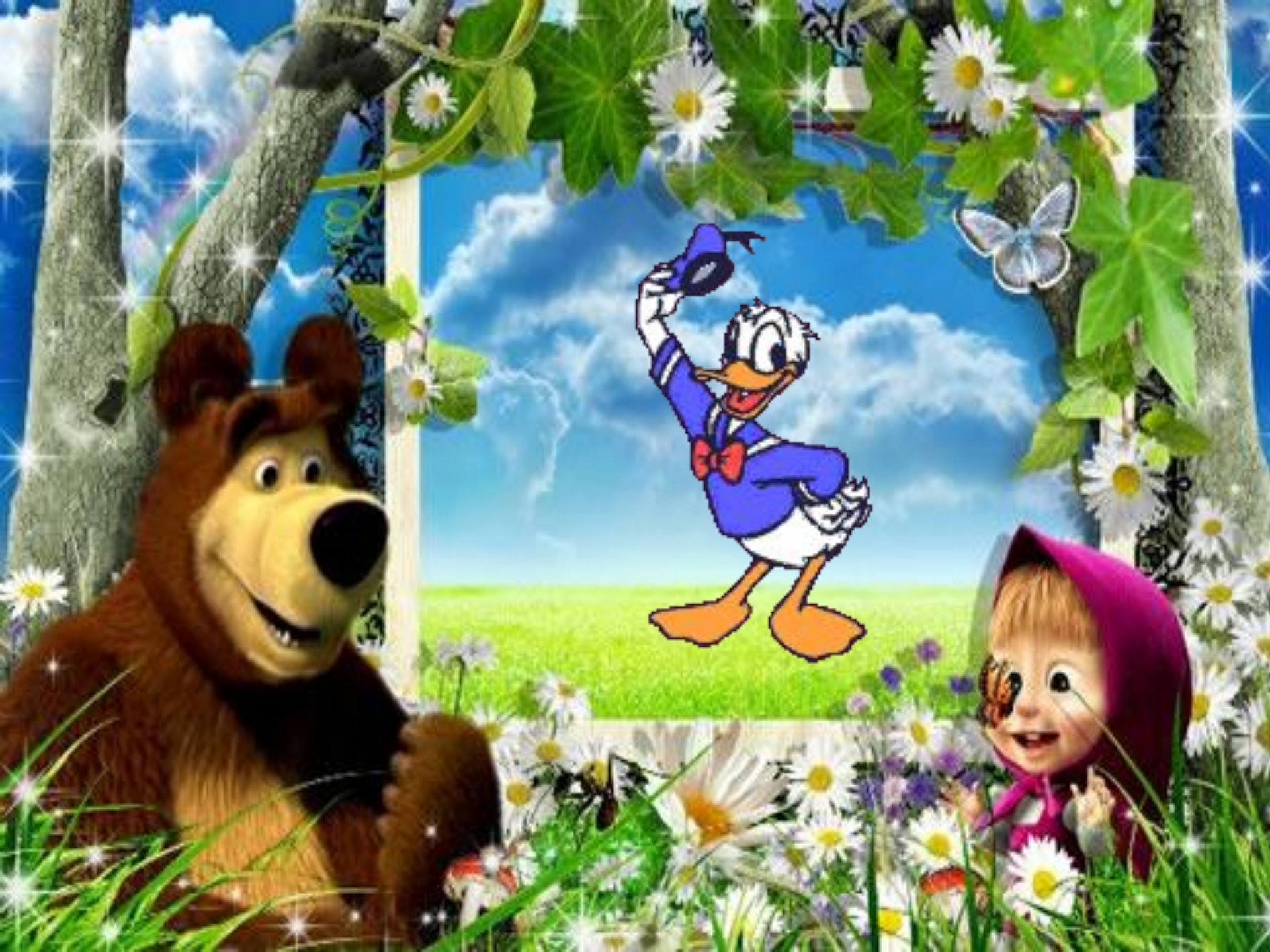

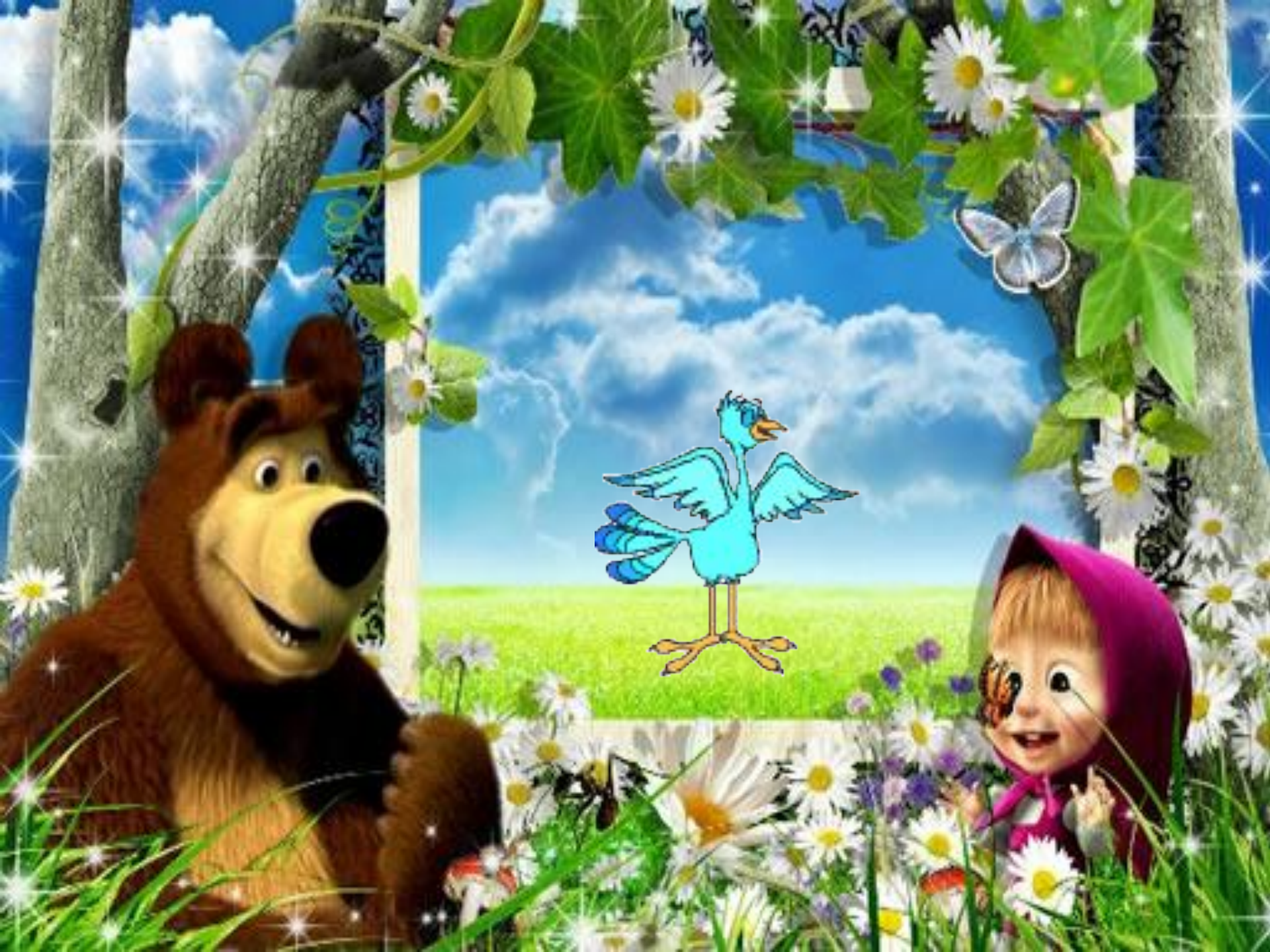

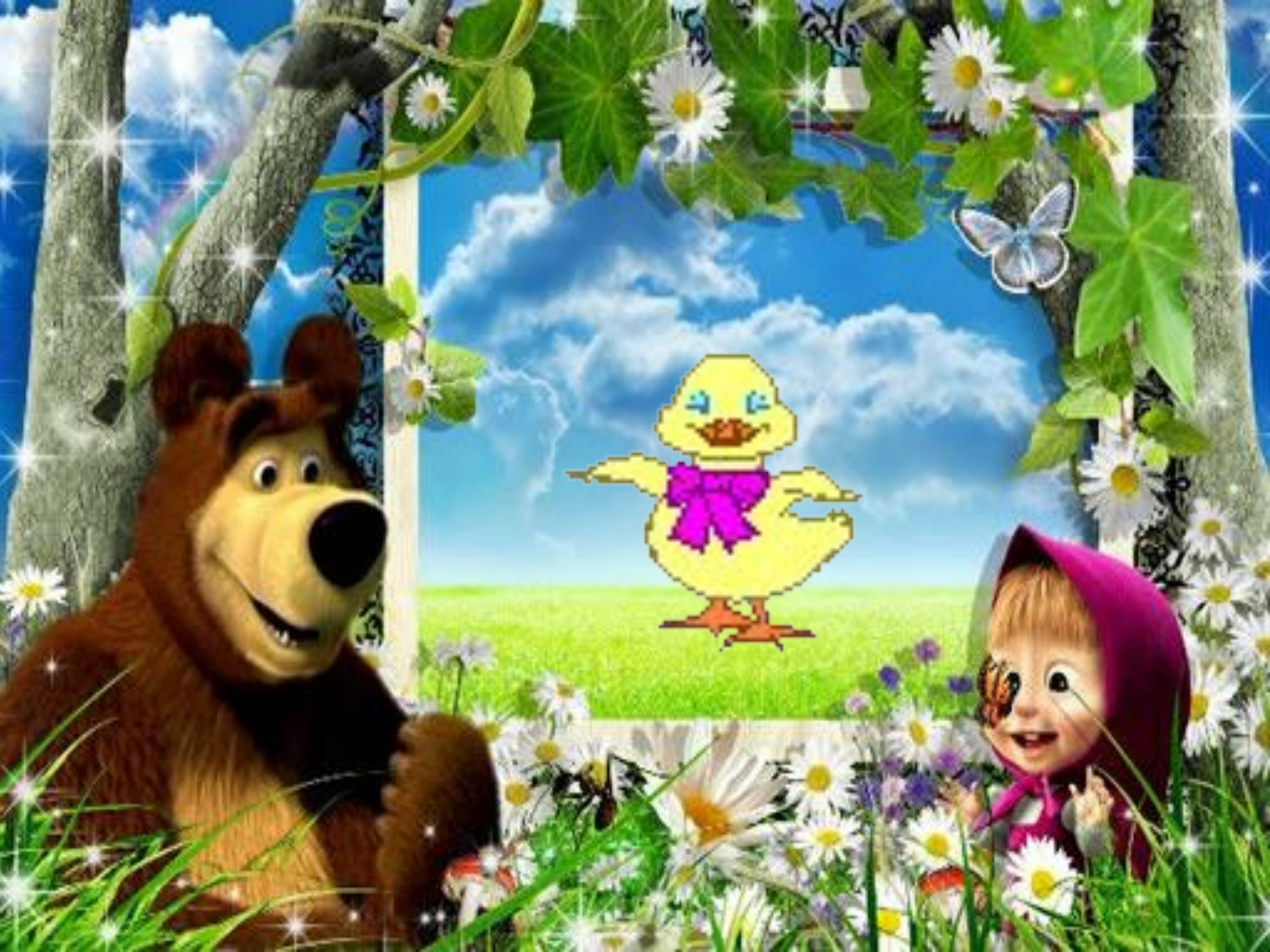

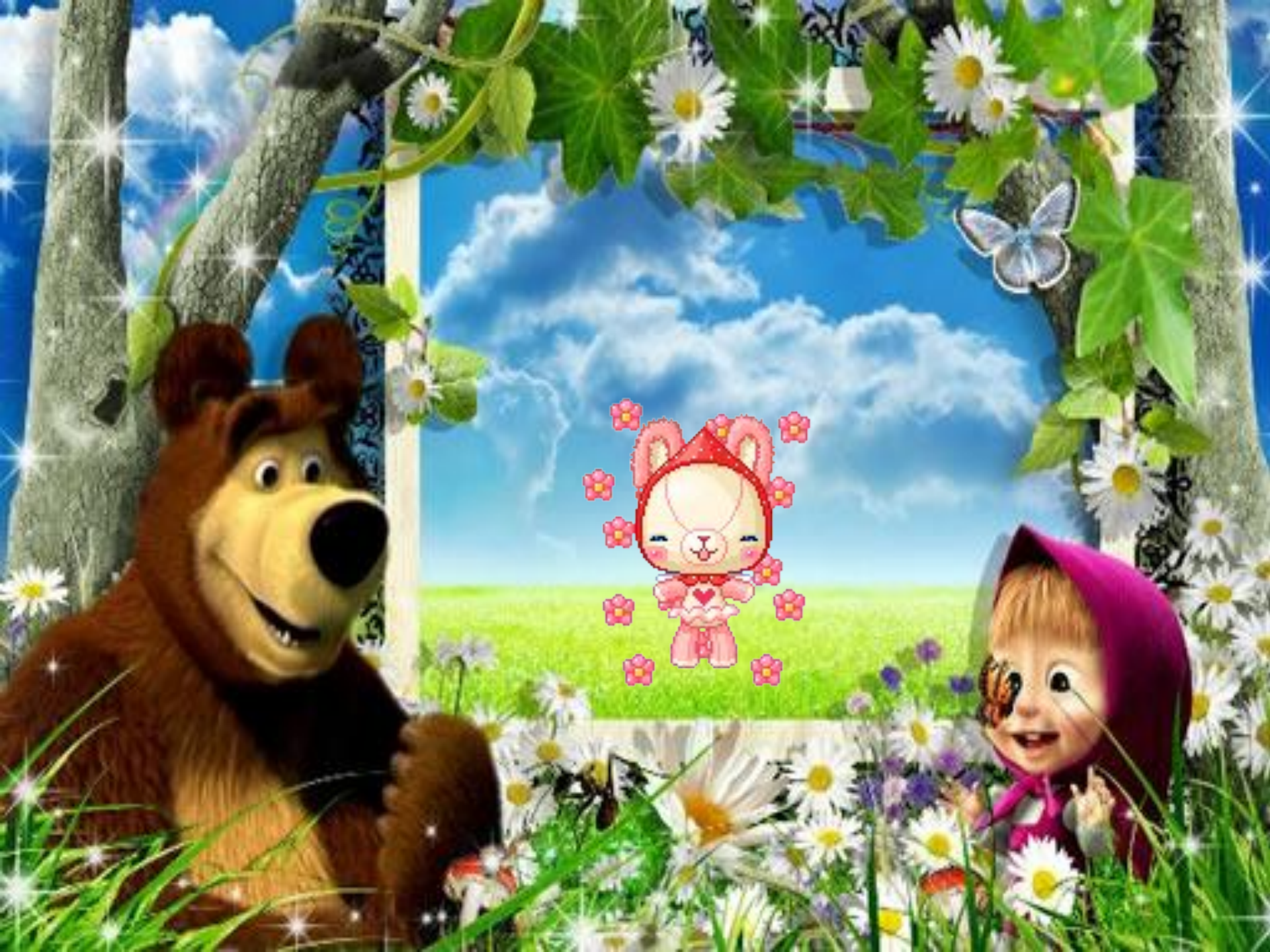

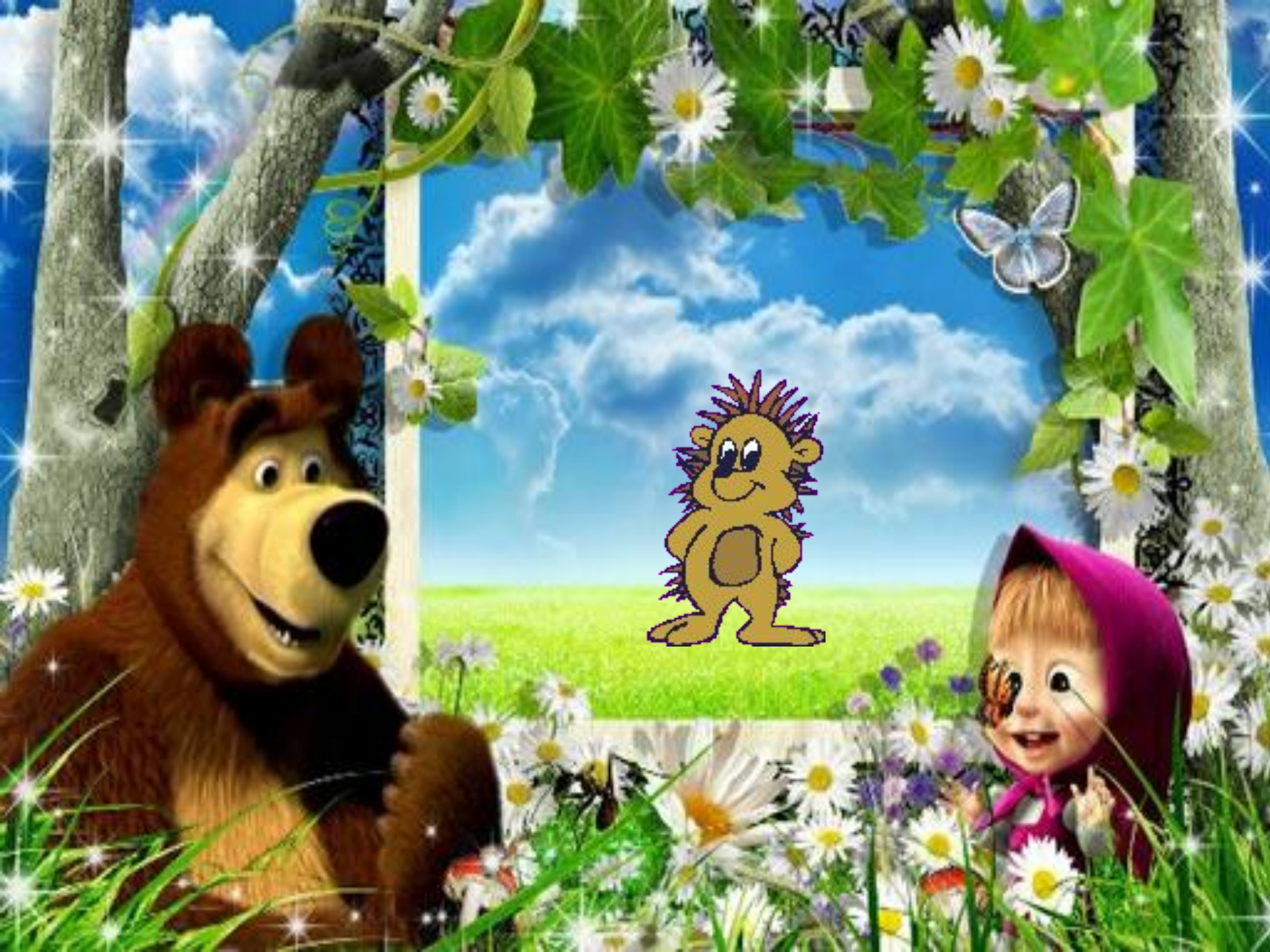

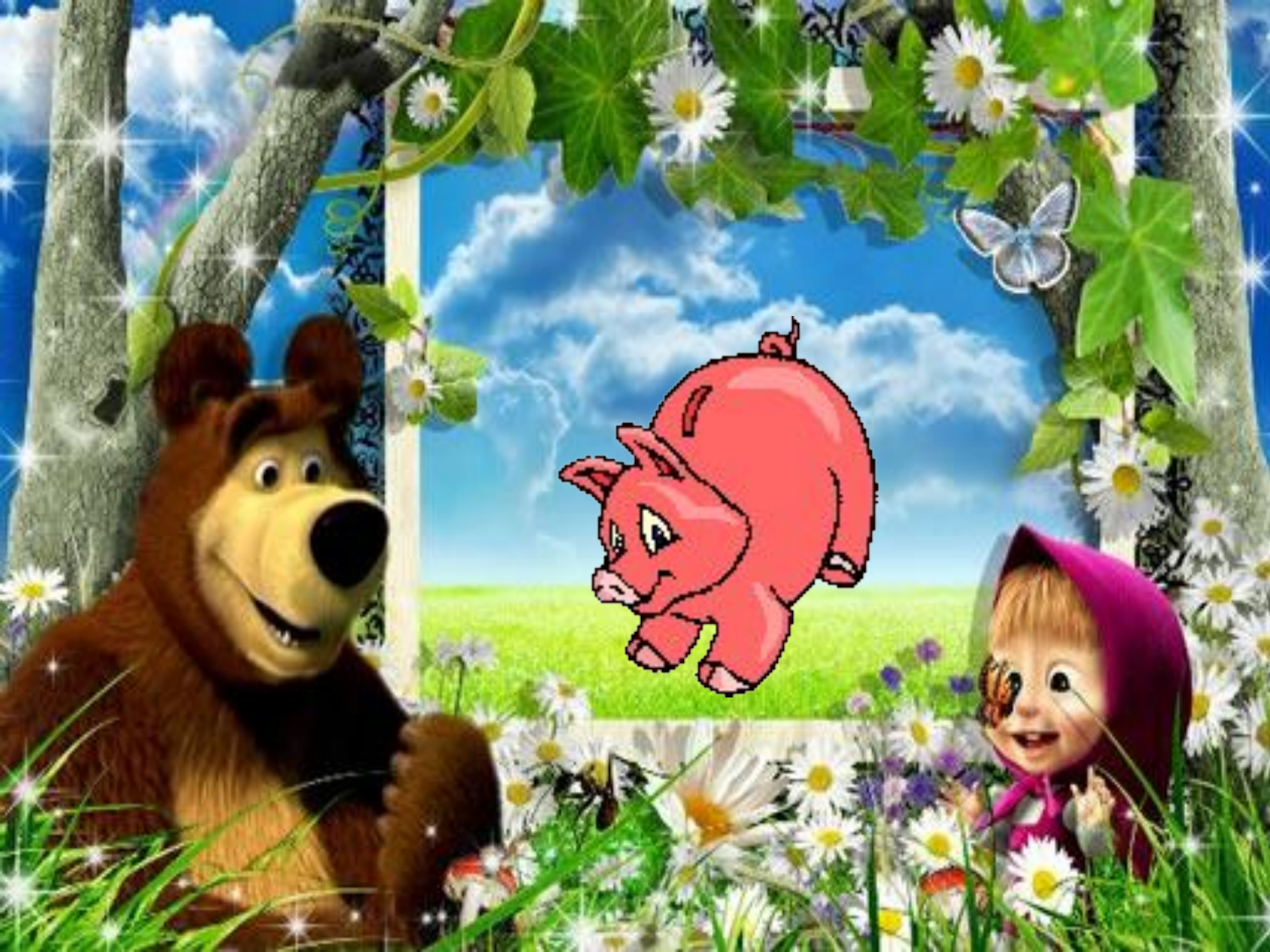

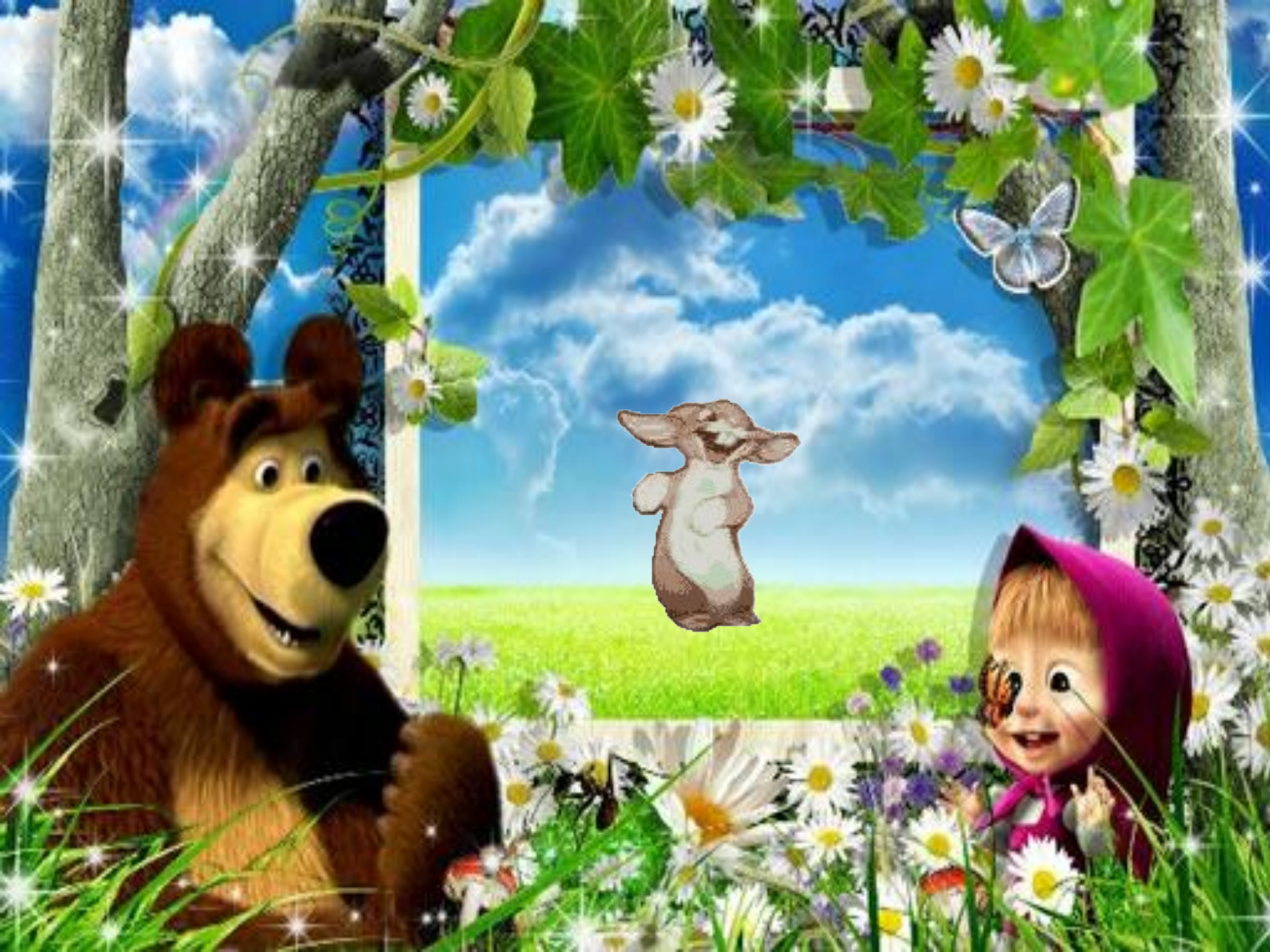

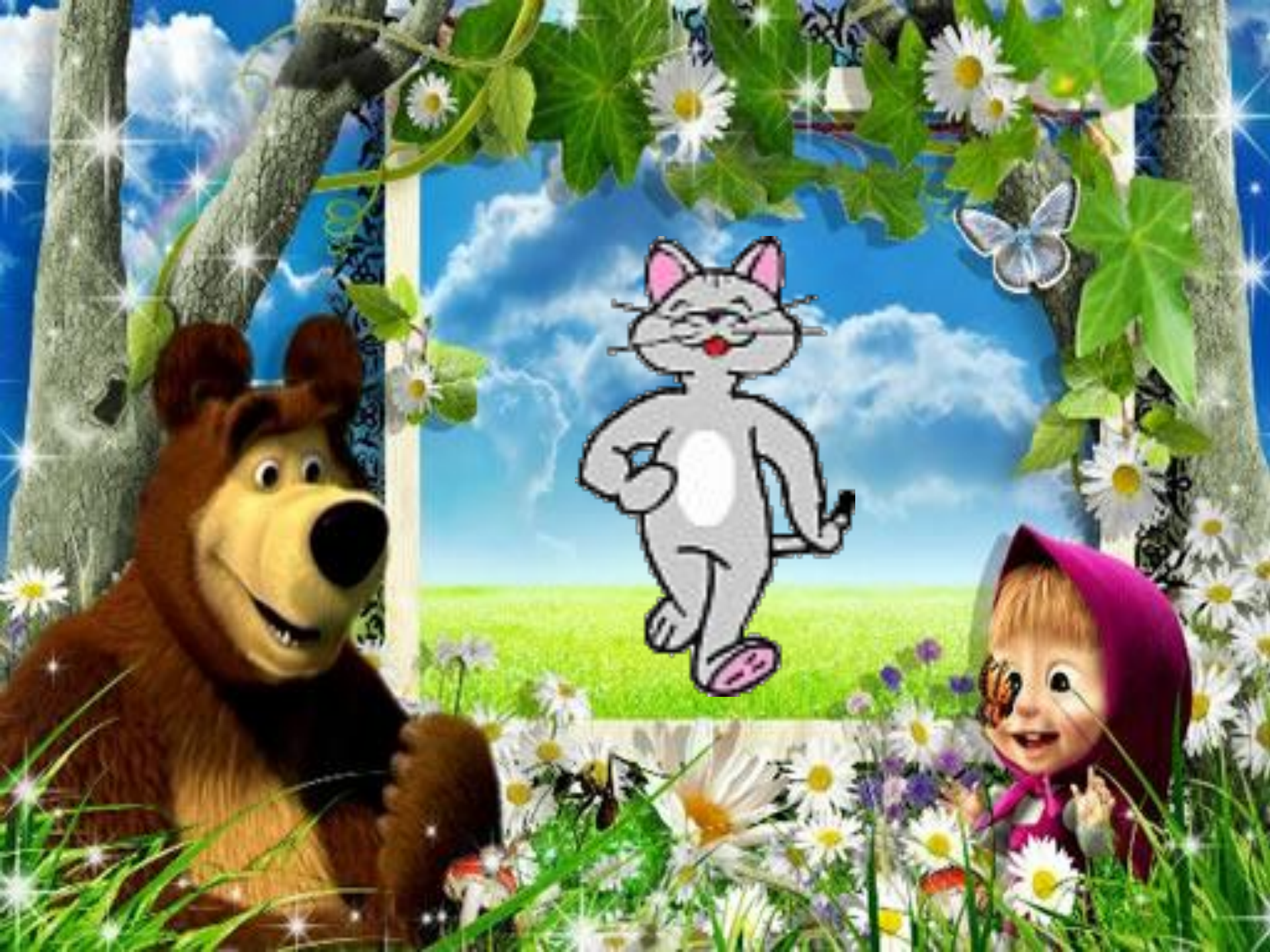

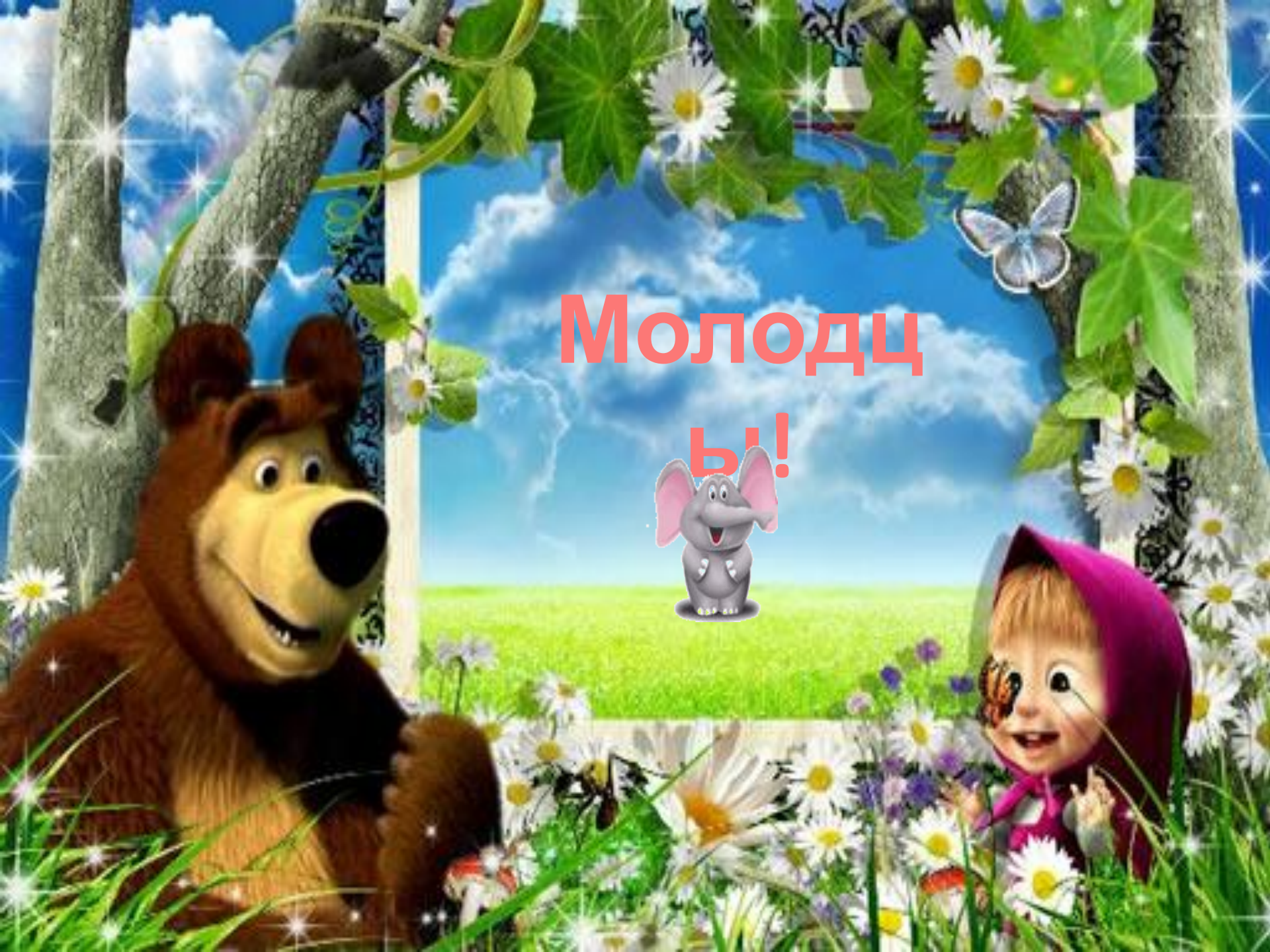
Молодцы!

Математика

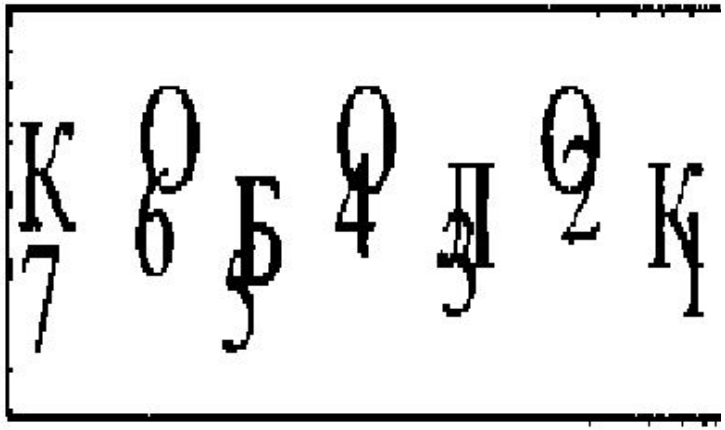

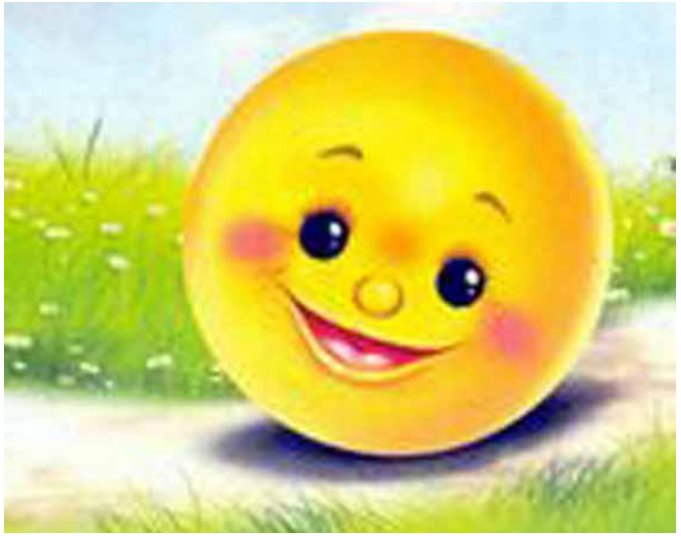

1 2 3 4 5 6 7

К О Л О Б О К

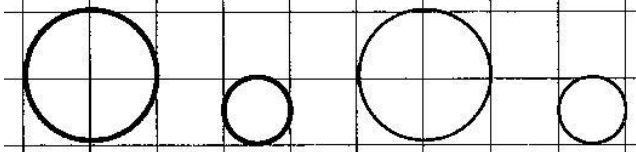

круг

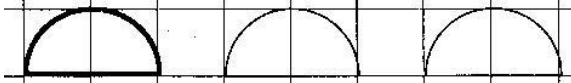

полукруг

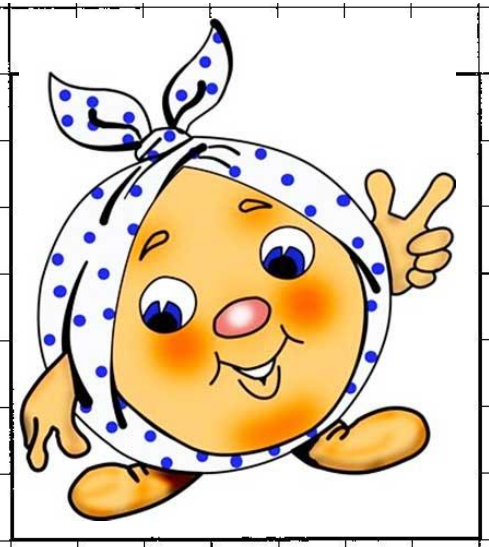

Найди картинки, в которых встречаются круг и полукруг, раскрась их:

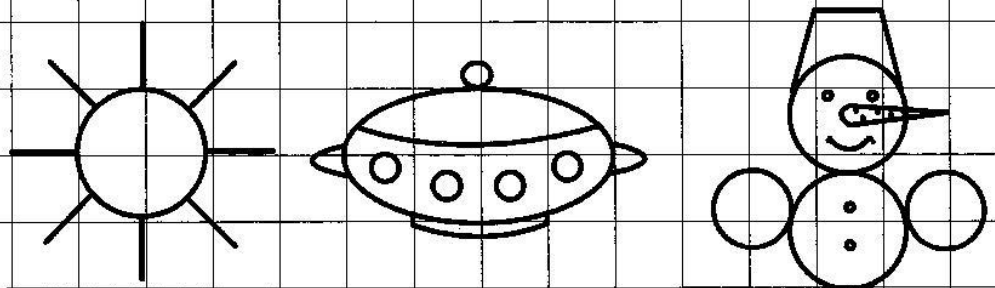

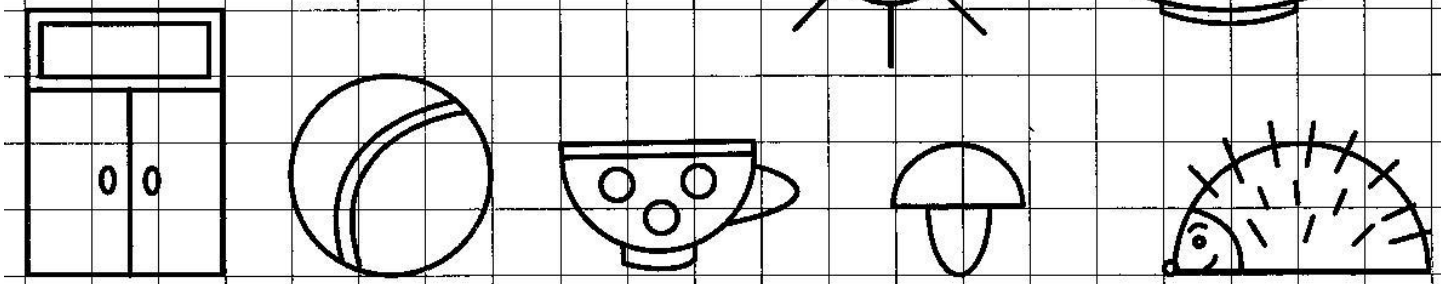

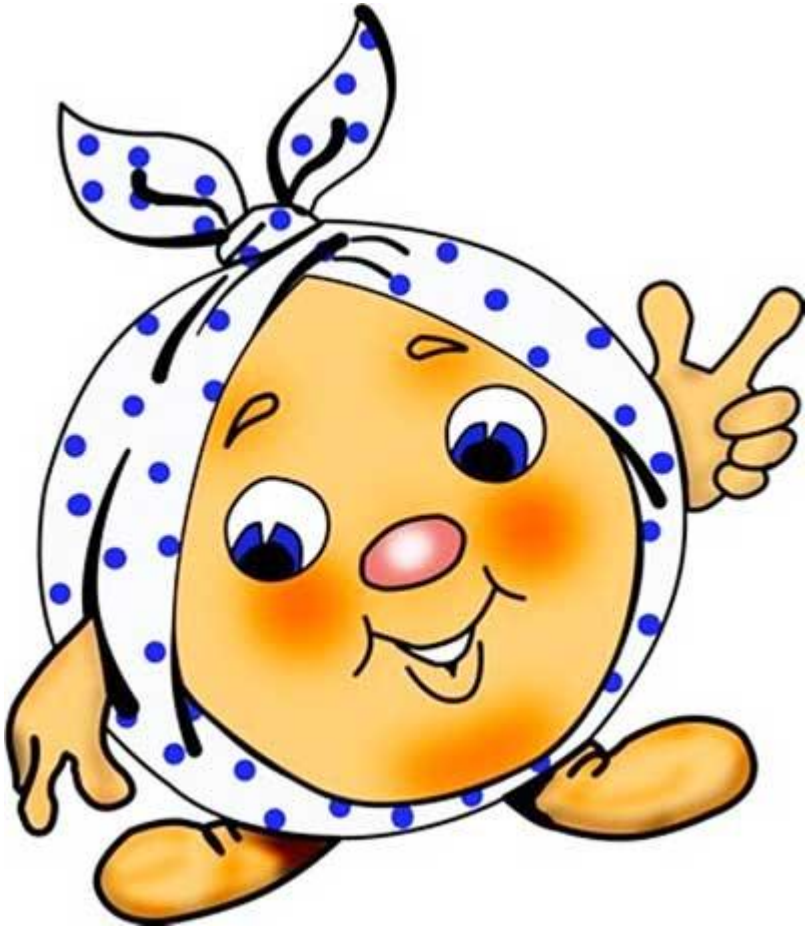

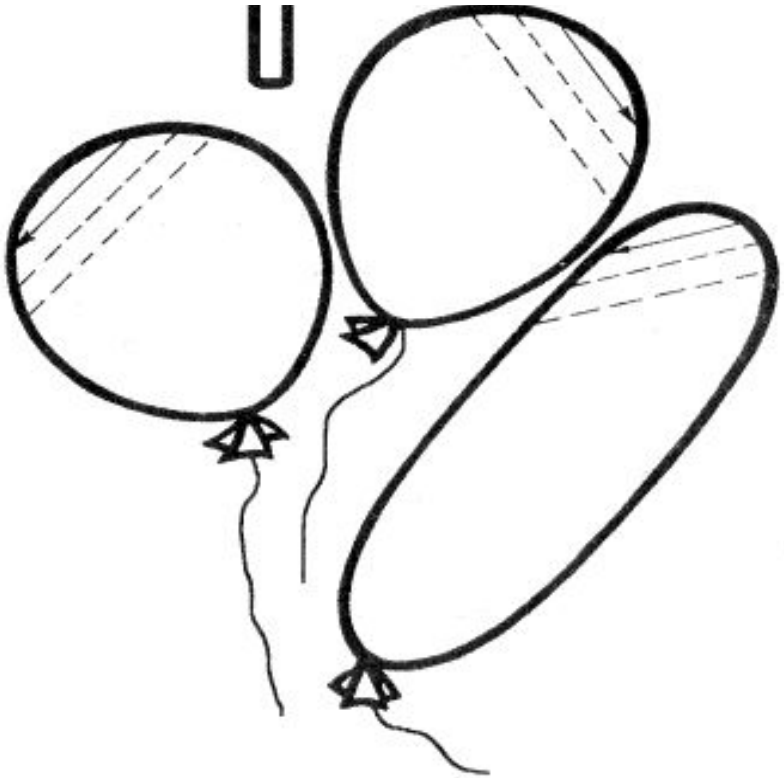
U

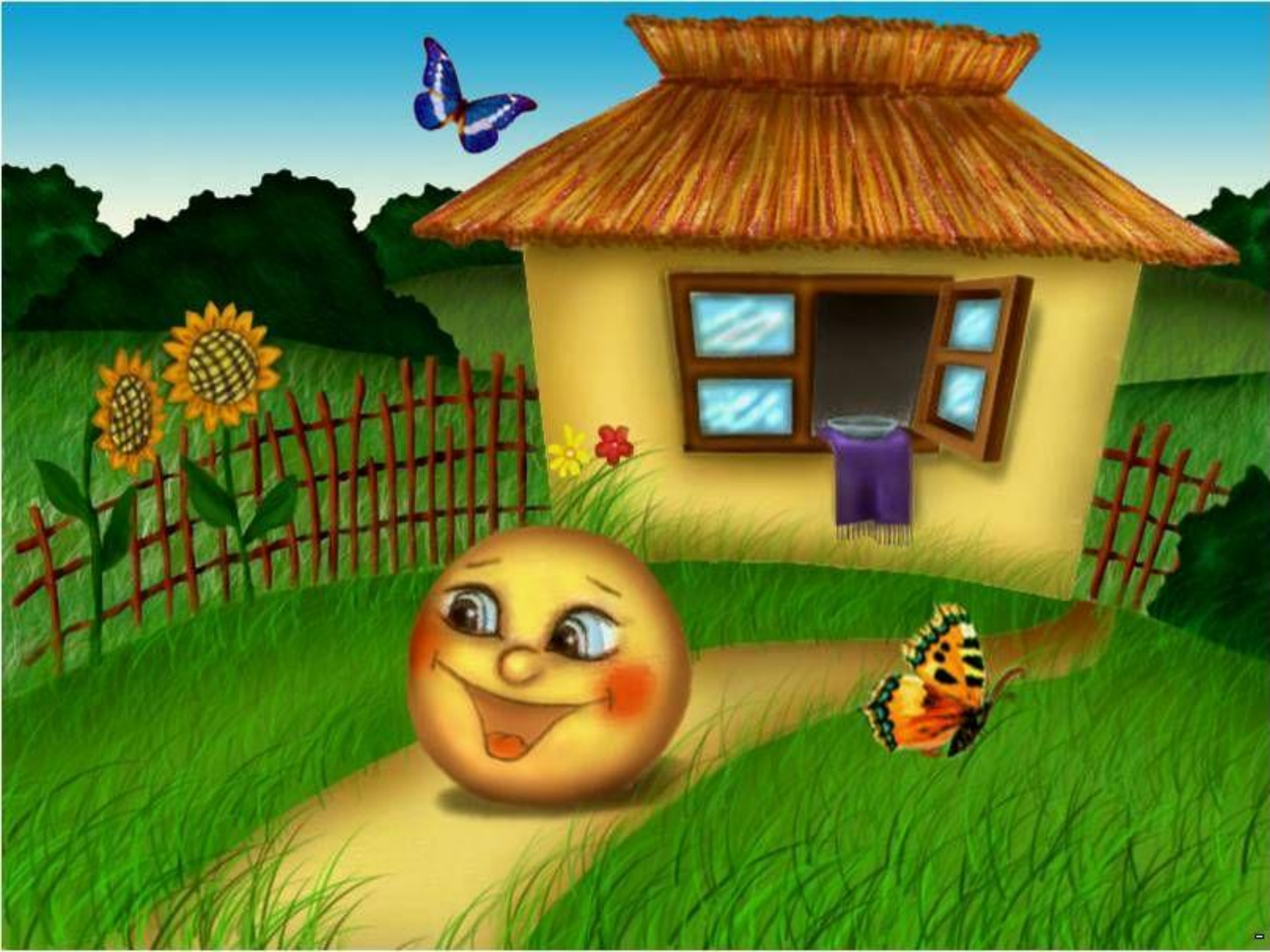

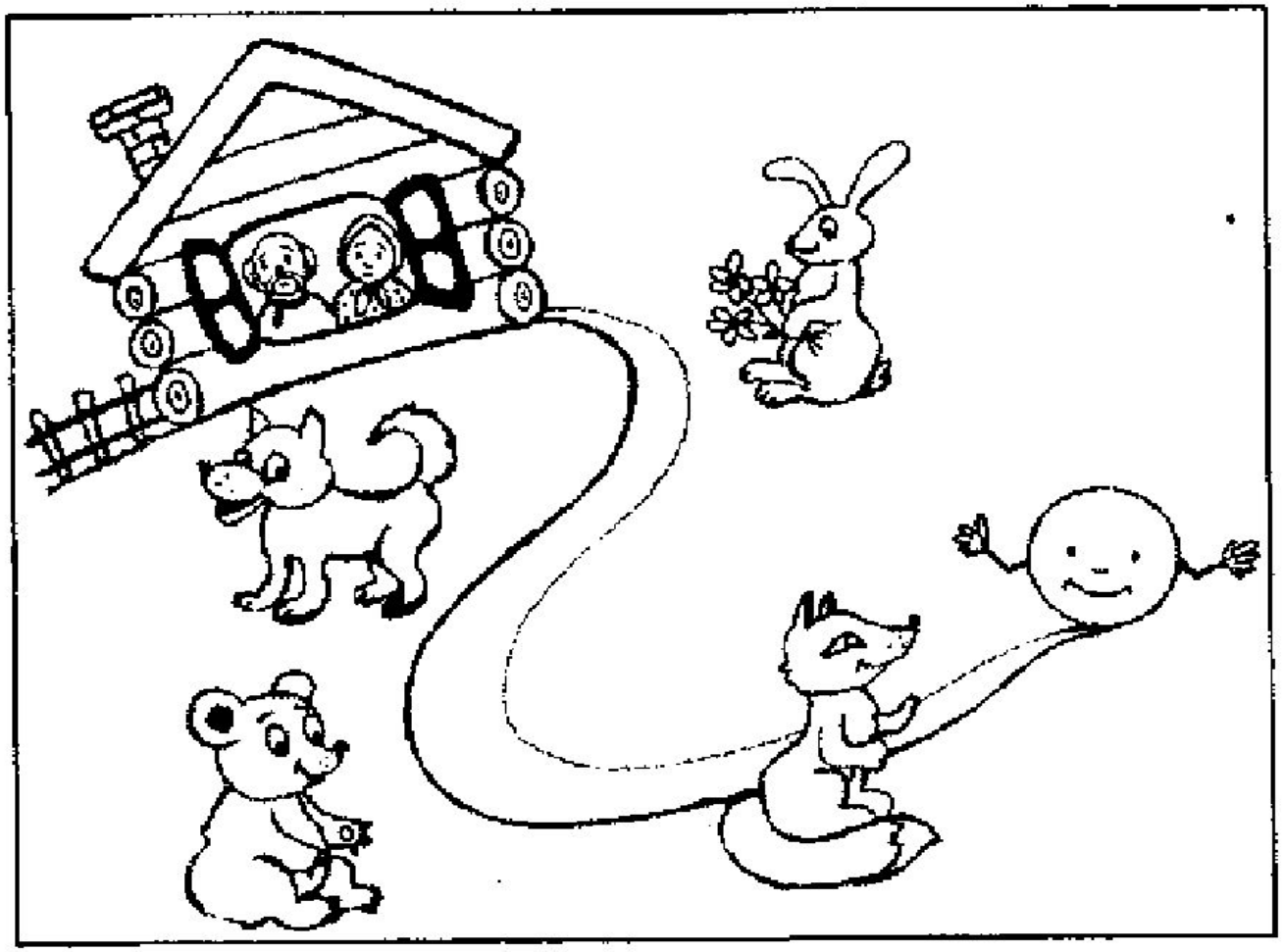

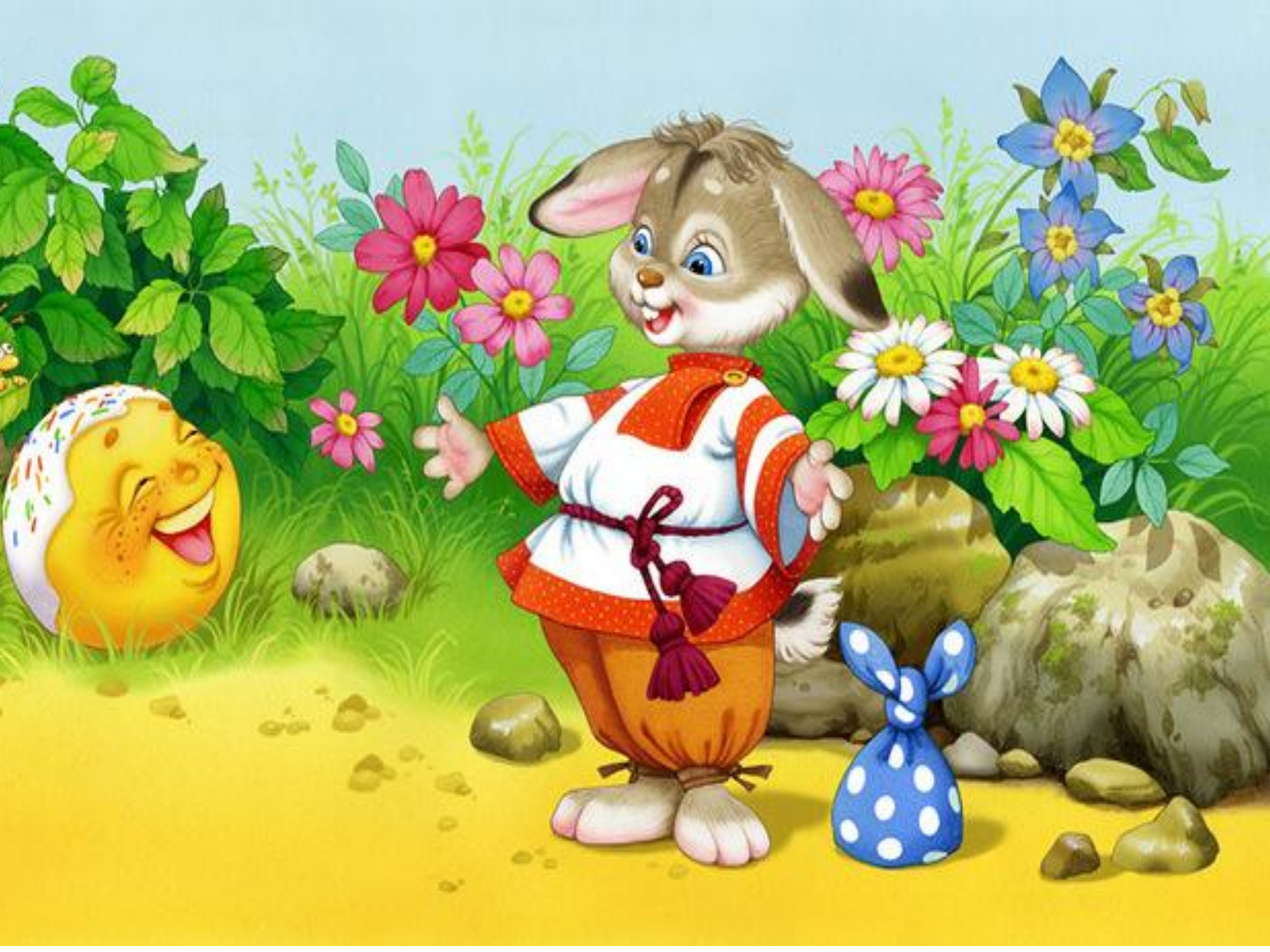

1 2.. 3

3.. 4 5..

1 + 2 = 3

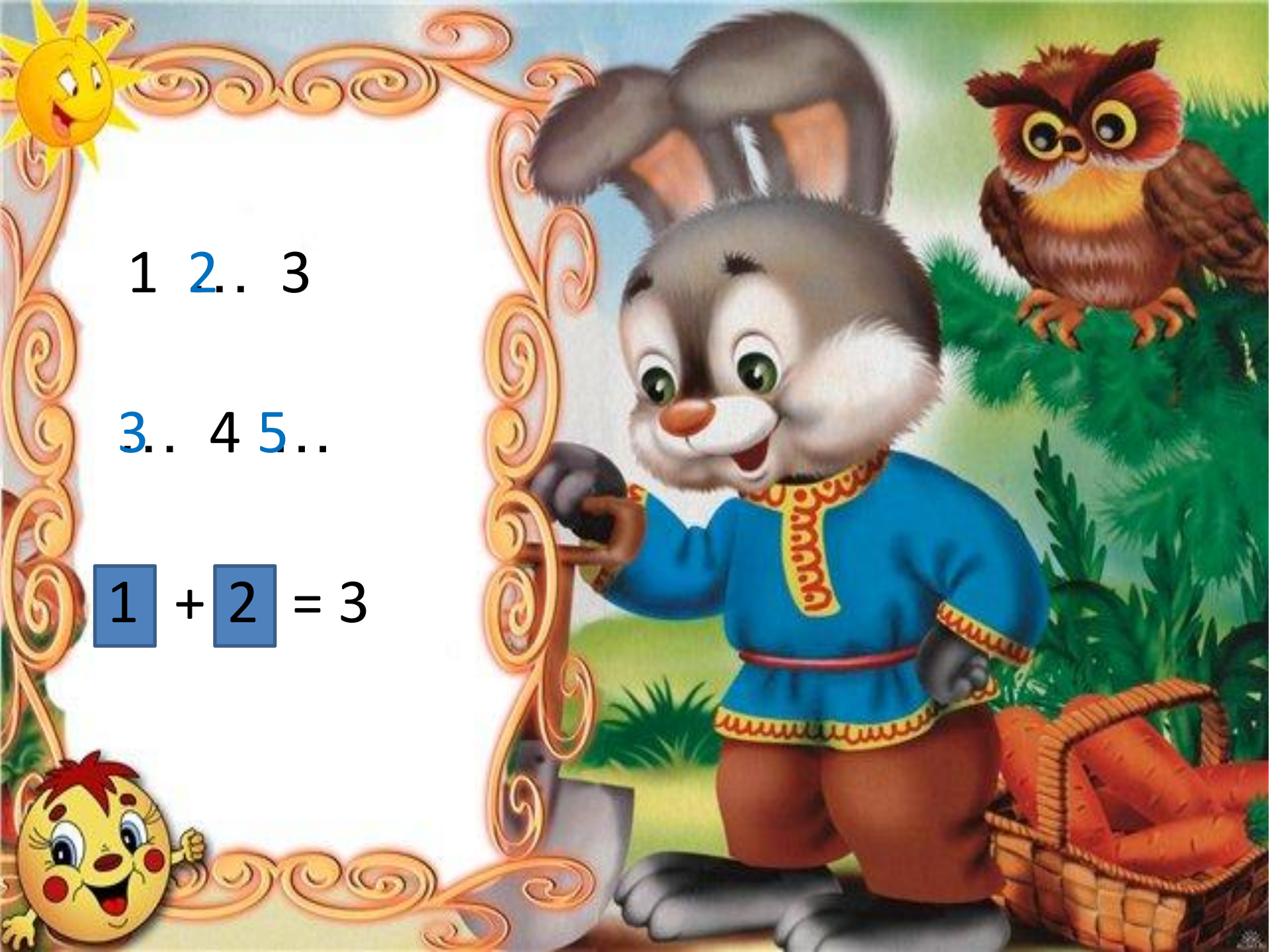

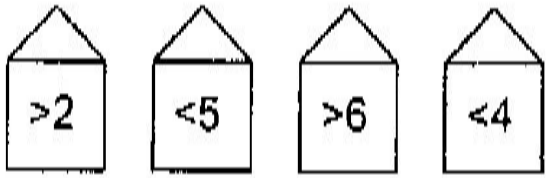

1 2 3

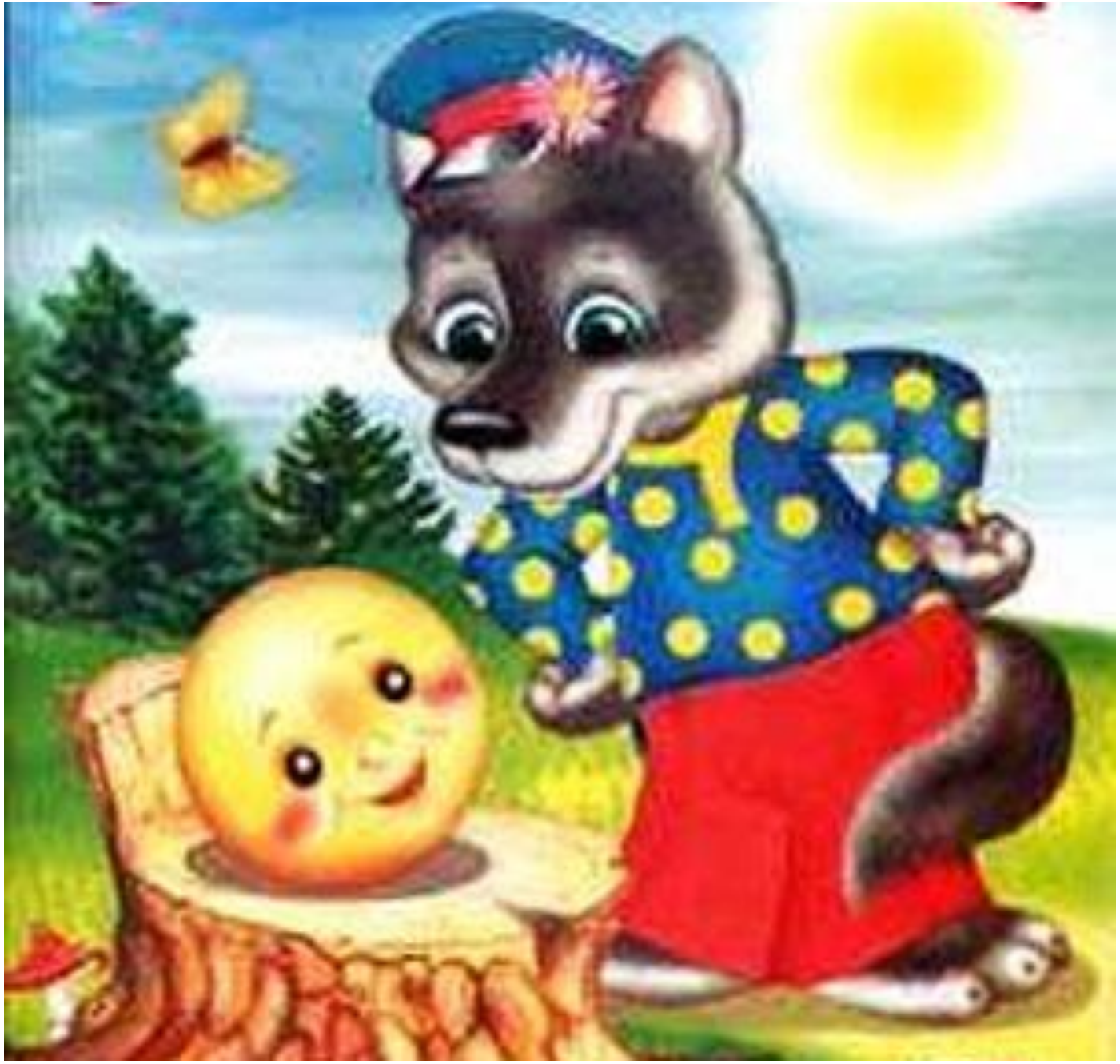

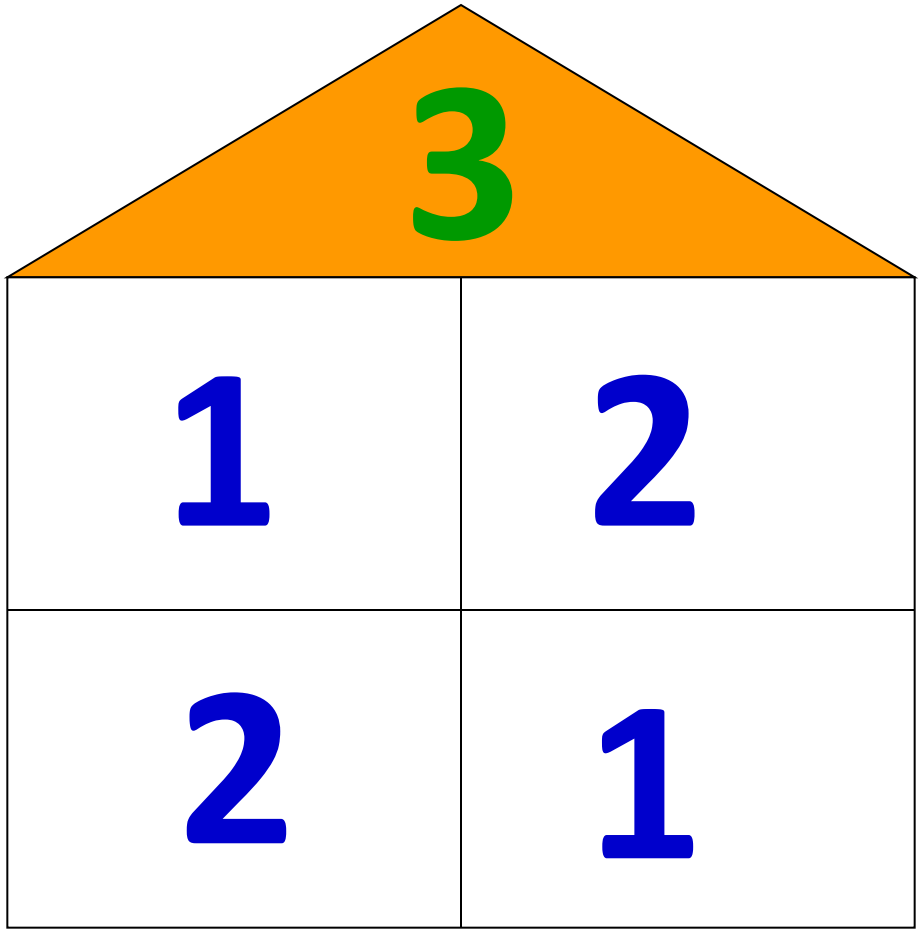
3
1
2
2
1

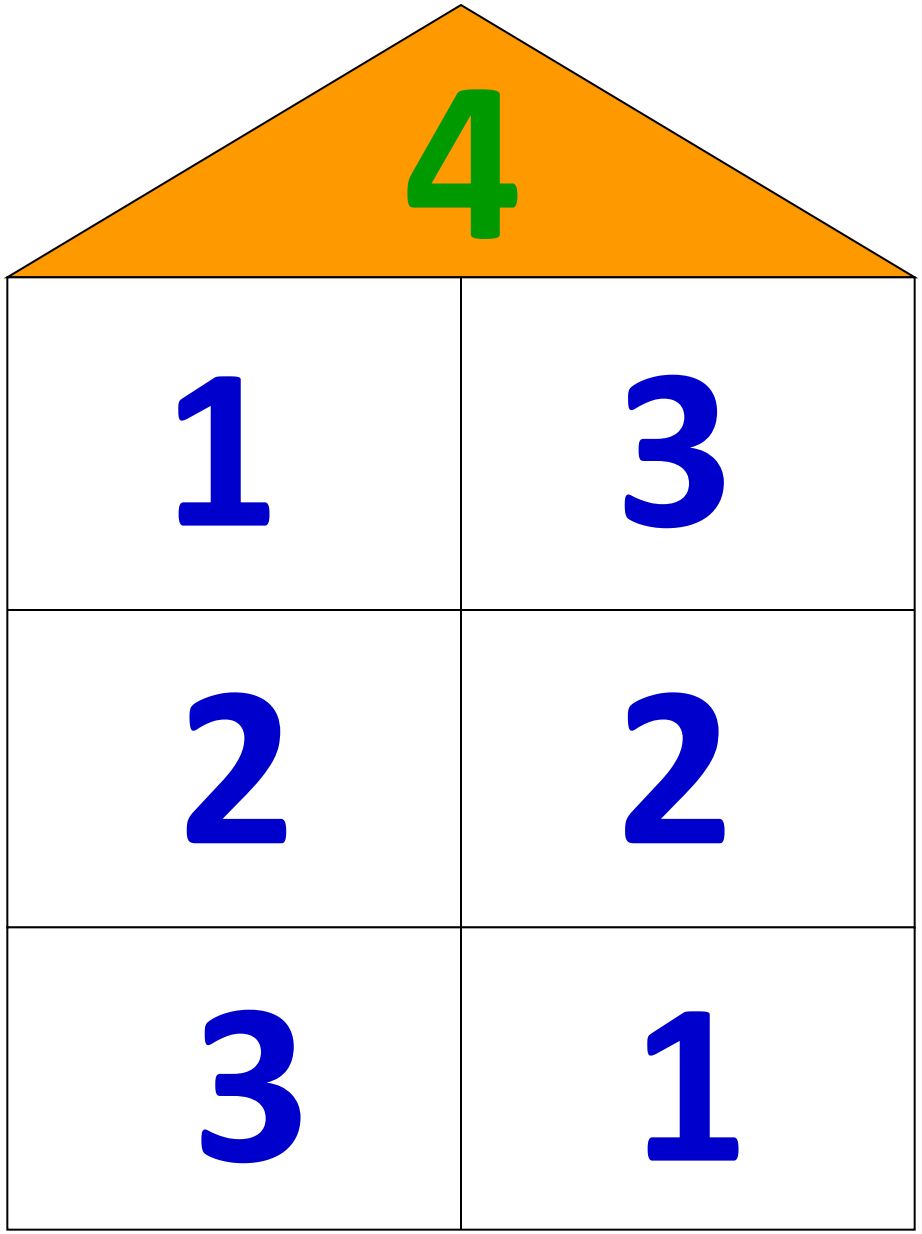
4
1
3
2
2
3
1

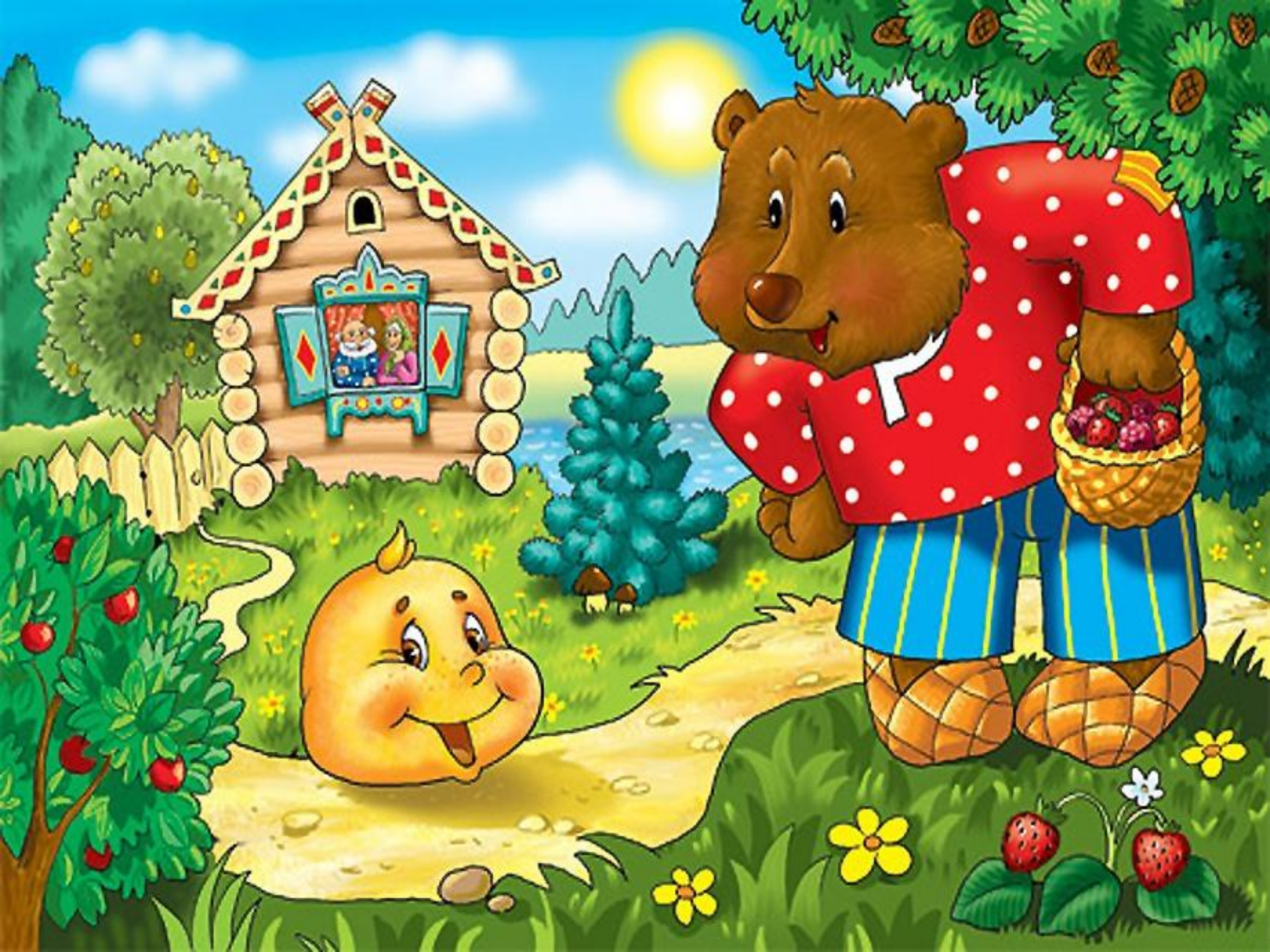

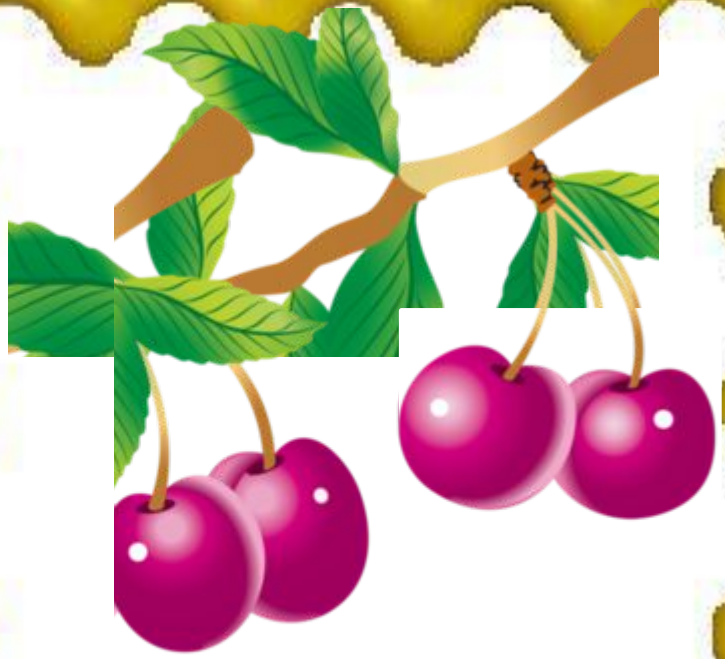

4 – 2 = 2

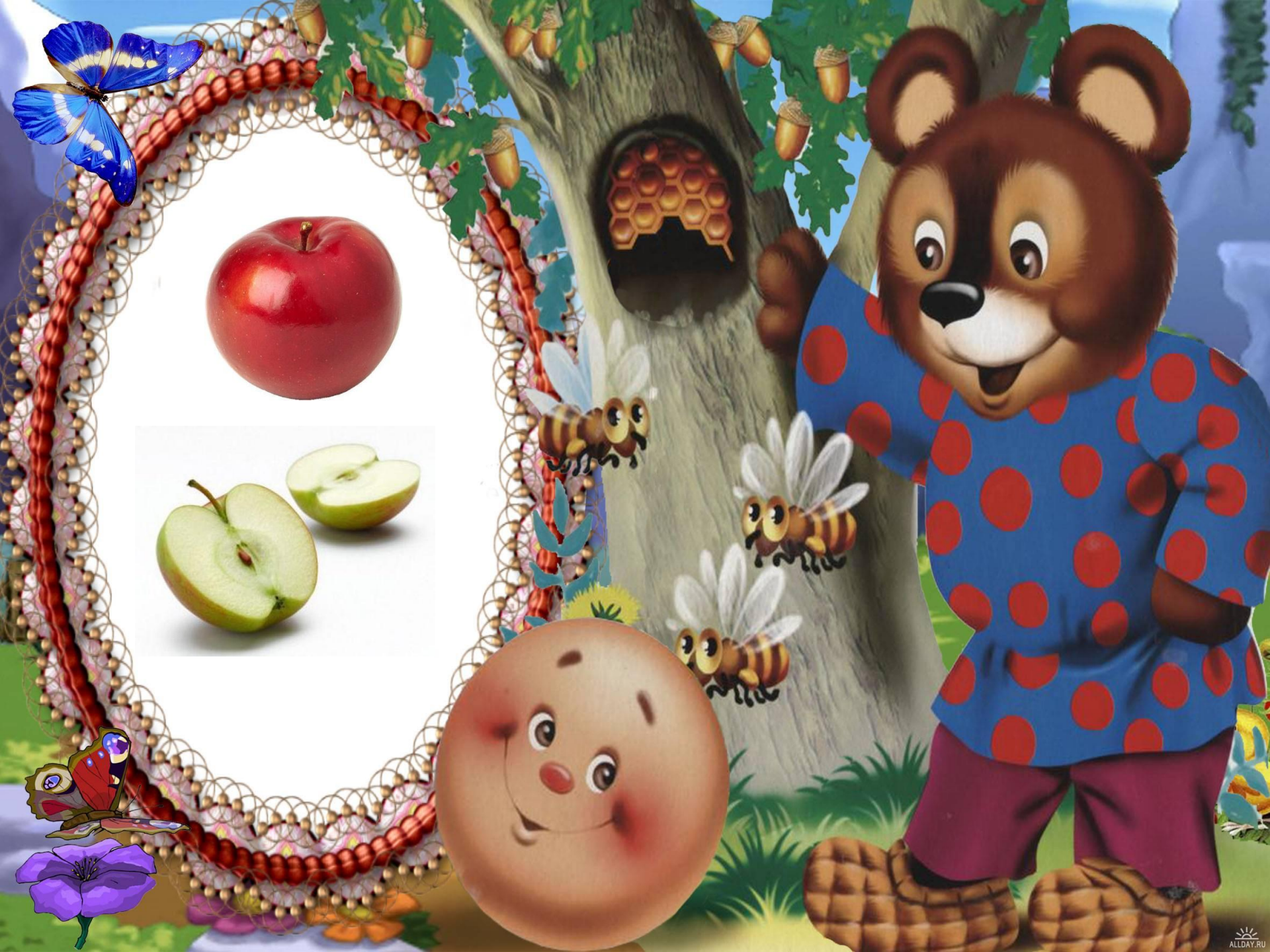
ALLDAY.RU

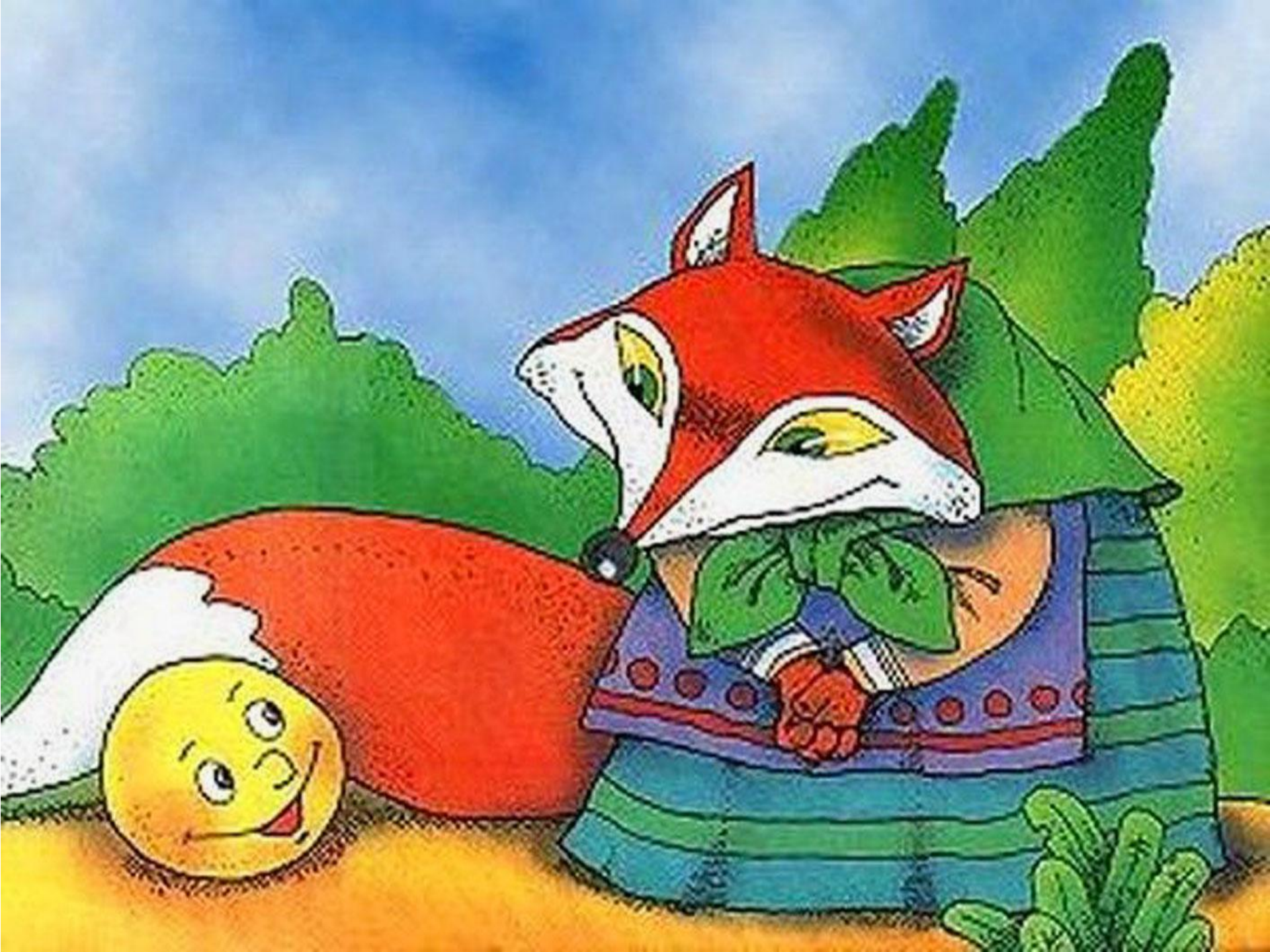

Нарисуй в рамке столько кружков, сколько нарисовано желудей.

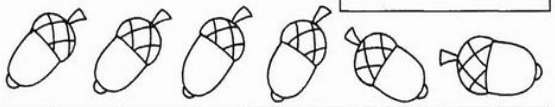

Нарисуй в рамке кружков на два больше, чем нарисовано грибов.

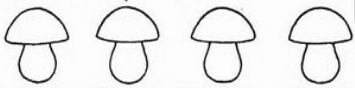

Нарисуй в рамке кружков на три меньше, чем нарисовано листьев.

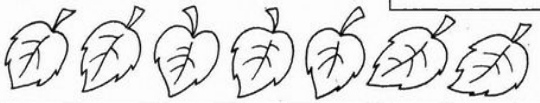

Дорисуй столько же цветов, сколько уже нарисовано.

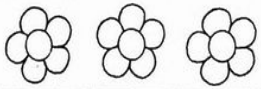

Раздели этих бабочек двумя линиями на три равные по количеству стайки.

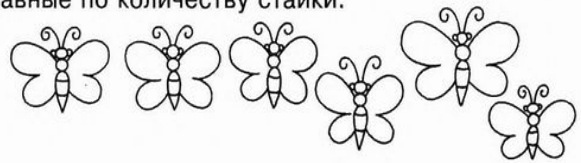

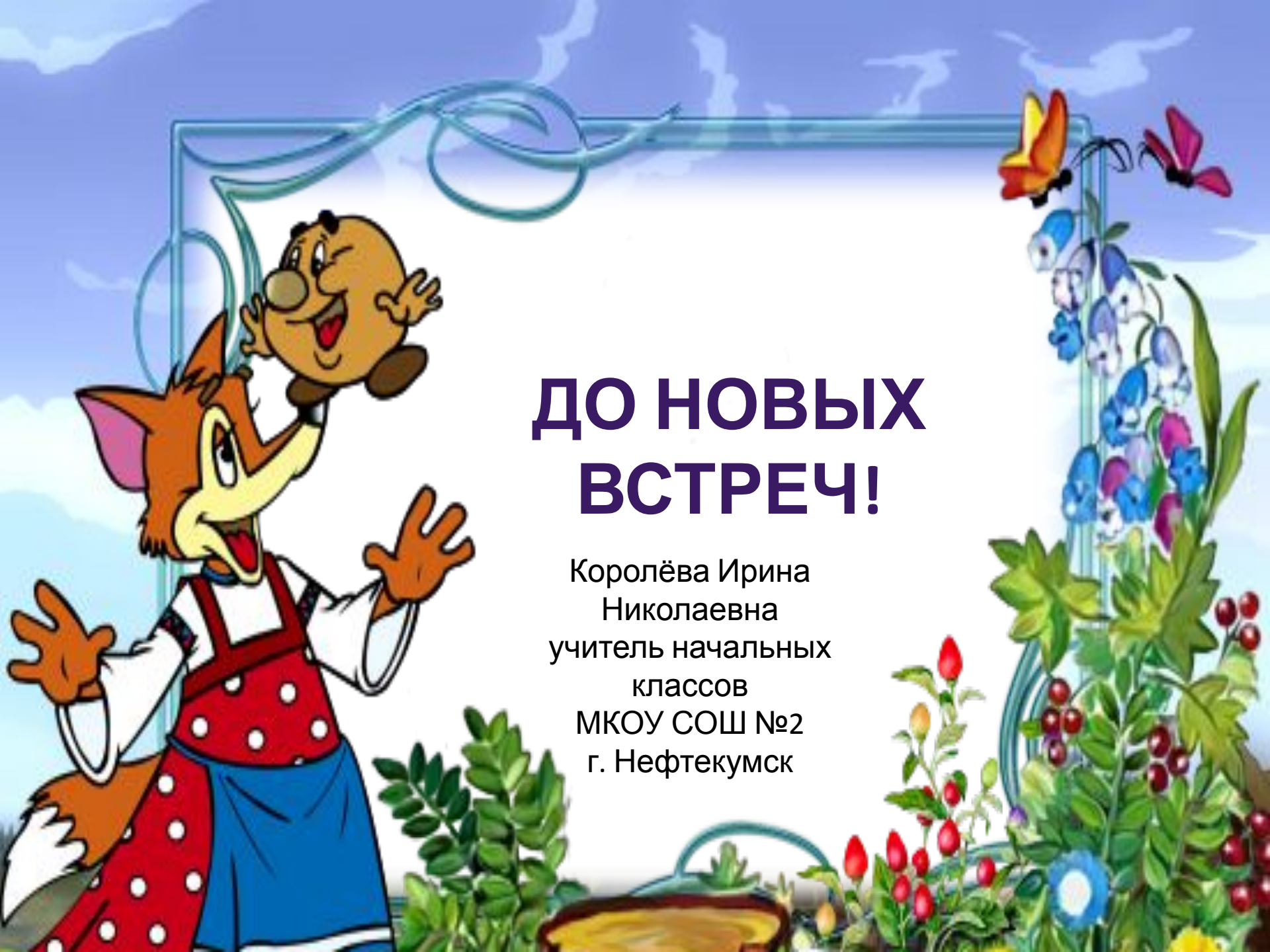

ДО НОВЫХ ВСТРЕЧ!

Королёва Ирина Николаевна
учитель начальных классов
МКОУ СОШ №2
г. Нефтекумск