Основы экологии

A1

- **Как называют совокупность генов всех особей популяции?**

1. Генофондом
2. Генотипом
3. Генетическим кодом
4. Генетическим грузом

А2

- **К антропогенным факторам, ограничивающим численность популяции дроздов в лесу, относят**

1. Увеличение численности хищных птиц
2. Холодное и дождливое лето
3. Обилие корма
4. Разорение гнезд человеком

А3.

- **Закономерность, при которой в пищевой цепи экосистемы при переходе энергии от одного звена к другому теряется около 90 % энергии, называют**

1. Круговоротом веществ
2. Миграцией атомов
3. Правилом экологической пирамиды
4. Превращением энергии

А4

- **Общее количество органического вещества всей совокупности особей в биогеоценозе и биосфере – это**

1. Экологическая ниша
2. Экологическая пирамида
3. Биомасса живого вещества
4. Первичная биологическая продукция

А5

- **У растений и животных в естественной среде отсутствуют приспособления к факторам**

1. Абиотическим
2. Антропогенным
3. Климатическим
4. Сезонным

А6

- **Какие взаимоотношения в биоценозе степи характерны для диких копытных животных?**

1. Хищничество
2. Симбиоз
3. Конкуренция
4. Нейтрализм

А7

- **Численность насекомых-вредителей сельского или лесного хозяйства в экосистеме значительно возрастает в результате**

1. Сокращения численности их врагов
2. Понижения устойчивости растений к болезням
3. Повышения численности редуцентов
4. Уменьшения численности продуцентов

А8

- **Какая функция живого вещества проявляется при накоплении в нем химических элементов из окружающей среды?**

1. Концентрационная
2. Газовая
3. Окислительно-восстановительная
4. Биохимическая

А9

- **Конечным продуктом минерализации органических остатков является**

1. Нефть
2. Торф
3. Уголь
4. Углекислый газ

А10

- **Озоновый экран возник в атмосфере Земли в результате накопления кислорода в процессе**

1. Жизнедеятельности организмов
2. Хемосинтеза
3. Химических реакций в гидросфере
4. Перемещения массы кислорода из космоса

A11

- **В природных сообществах бактерии в основном входят в группу организмов**

1. Производителей
2. Разрушителей
3. Потребителей
4. Симбионтов

A12

- **Самая низкая биомасса продуцентов характерна для экосистем**

1. Тропических дождевых лесов
2. Тундры и пустыни
3. Лугов и болот
4. Смешанных и хвойных лесов

А13

- **Водоросли – важный компонент водной экосистемы, так как они**

1. Препятствуют накоплению ила
2. Используются человеком в пищу
3. Поглощают минеральные вещества со дна водоема
4. Обогащают воду кислородом и создают органические вещества

A14

- **Роль растений в круговороте веществ и превращении энергии в биосфере состоит в**

1. Освобождении энергии
2. Разрушении первичной продукции
3. Превращении органических веществ в неорганические
4. Поглощении и использовании солнечной энергии

А15

- **Приспособленность вида к жизни в разных условиях в пределах одного ареала обеспечивается его существованием в форме**

1. Родов
2. Отдельных особей
3. Популяций
4. сообществ

А16

- **Взаимоотношения живых организмов в природном сообществе относят к факторам**

1. Биотическим
2. Абиотическим
3. Антропогенным
4. Ограничивающим

A17

- **Связи в экосистеме между особями разных видов, последовательно извлекающими вещества и энергию, необходимую для жизнедеятельности, называют**

1. Пищевыми
2. Абиотическими
3. Внутривидовыми
4. Биоценотическими

А18

- **Синтез органических веществ из углекислого газа и воды в растениях – это пример функции живого вещества**

1. Концентрационной
2. Газовой
3. Окислительно-восстановительной
4. Запасающей

А19

- **Совокупность всех организмов, населяющих биосферу, В. И. Вернадский охарактеризовал как вещество**

1. Биогенное
2. Живое
3. Органическое
4. Биокосное

A20

- **Какие изменения происходят в природе при расширении площади агроценозов?**

1. Сокращаются площади естественных биоценозов
2. Прекращается деятельность редуцентов
3. Усиливается солнечная радиация
4. Изменяется сезонный ритм жизни животных

A21

- **Биомасса какого компонента биогеоценоза в течение продолжительного периода времени обычно преобладает над биомассами других организмов?**

1. Продуцентов
2. Консументов I порядка
3. Консументов II порядка
4. Редуцентов

А22

- **Процесс фотосинтеза – важный этап круговорота веществ в биосфере, так как в ходе его**

1. Растения выделяют в атмосферу углекислый газ
2. Растения вовлекают углерод из неживой природы в живую
3. В клетках происходит синтез молекул АТФ
4. Источником водорода служат молекулы воды

А23

- **Обыкновенной белке, обитающей в таежных лесах, позволяет сохранять активность при низких зимних температурах**

1. Высокая подвижность
2. Густой шерстный покров
3. Питание животной пищей
4. Обитание в кронах деревьев

A24

- **К биотическим экологическим факторам относится**

1. загрязнение почв солями тяжелых металлов
2. сезонные изменения температуры
3. минерализация почвенными бактериями органических веществ
4. осушение болот человеком

A25

- **Для существования биогеоценозов необходима энергия солнца, так как**

1. вся энергия запасается в биомассе редуцентов
2. вся энергия консервируется в зеленых растениях
3. при прохождении через пищевые цепи вся энергия рассеивается в виде тепла
4. при прохождении через пищевые цепи часть энергии рассеивается в виде тепла

А26

- **Биосфера - открытая система, так как**

1. объединяет все биогеоценозы
2. осуществляет круговорот веществ
3. включает атмосферу, гидросферу, литосферу
4. получает энергию от Солнца

А27

- **К биогенному веществу биосферы относится**

1. вулканическая лава
2. почва
3. торф
4. гранит

A28

- **Ограничивающим фактором для произрастания большинства растений в еловом лесу является**

1. недостаток влаги
2. вытаптывание растений животными
3. слабая освещенность
4. насыщение воздуха фитонцидами

А29

- **При смене экосистем в результате резкого изменения климата виды, раннее преобладавшие в ней**

1. испытывают биологический регресс
2. расширяют ареал обитания
3. побеждают в борьбе за существование
4. приспосабливаются к новым условиям существования

А30

- **Часть углерода исключается из круговорота веществ и накапливается в**

1. граните
2. песке
3. известняке
4. туфе

А31

- **Появление озоновых дыр вызвано попаданием в верхние слои атмосферы**

1. фреонов
2. оксидов углерода
3. оксидов серы
4. метана

А32

- **Взаимоотношения между березой и елью, растущими в одном лесу - иллюстрация**

1. Мутуализма
2. Комменсализма
3. Конкуренции
4. Паразитизма

А33

- **Большое разнообразие видов животных, обитающих в дубраве, обеспечивается**

1. хорошим освещением
2. ярусным расположением растений
3. оптимальным распределением влаги
4. относительно постоянной температурой

А34

- **Преобразуют энергию солнечного излучения в биосфере**

1. растения
2. бактерии - хемоторофы
3. животные
4. грибы

А35

- **К биотическим экологическим факторам относят**

1. увеличение концентрации углекислого газа в атмосфере
2. повышение уровня грунтовых вод в следствие осушения болот человеком
3. снежный покров зимой
4. распространение плодов и семян растений животными

А36

- **Определите ожидаемую биомассу консументов II порядка в биогеоценозе, если биомасса продуцентов равна 20 тоннам**

1. 2 тонны
2. 200 кг
3. 20 кг
4. 1 тонна 800 кг

А37

- **Поглощение кислорода осуществляется благодаря функции ...живого вещества биосферы**

1. газовой
2. концентрационной
3. транспортной
4. структурной

А38

- **Ограничивающим фактором для развития жизни в верхних слоях атмосферы является**

1. низкая температура
2. разреженность воздуха
3. жесткое ультрафиолетовое излучение
4. низкое давление

А39

- **К хищничеству относят взаимоотношения между**

1. плотвой и щукой
2. раком-отшельником и актинией
3. плотвой и карпом
4. хорьком и горностаем

A40

- **Наиболее опасна для биогеоценоза широколиственного леса гибель**

1. насекомоядных млекопитающих
2. некоторых грызунов
3. змей
4. насекомых, опыляющих растения

А41

- **Растения, выделяя кислород, осуществляют … функцию живого вещества биосферы**

1. газовую
2. транспортную
3. концентрационную
4. структурную

А42

- **Основная масса диоксидов серы, загрязняющих атмосферу, образуется при сжигании**

1. угля
2. газа
3. керосина
4. бензина

- К паразитизму относят взаимоотношения между
- 1) березой и подберезовиком
- 2) росянкой и насекомым
- 3) березой и елью, растущими в одном лесу
- 4) повиликой и растением, на котором она обитает

- К нарушению природных экосистем может привести
- 1) суровая зима
- 2) внедрение человеком некоторых видов, ранее не обитавших в
- биоценозе
- 3) недостаток кормовой базы для хищников
- 4) высокий снежный покров

- Продукт минерализации органического вещества живыми организмами
- 1) мочевина
- 2) метан
- 3) углекислый газ
- 4) кислород

- Живое вещество биосферы выполняет функцию
- 1) транспортную
- 2) информационную
- 3) газовую
- 4) защитную

- К антропогенным экологическим факторам относят
- 1) повышение концентрации углекислого газа в атмосфере
- 2) сезонные изменения температуры
- 3) распределение семян и плодов животных
- 4) взаимоотношения между хищником и жертвой

- Наименьшей продуктивностью в водоеме обладают
- 1) организмы, образующие фитопланктон
- 2) организмы, образующие зоопланктон
- 3) рыбы, питающиеся зоопланктоном
- 4) хищные рыбы, поедающие мелких рыб

- Концентрация тяжелых металлов и других ядовитых веществ, попадающих в водоемы повышена в мясе-
- 1) карпа
- 2) плотвы
- 3) толстолобика
- 4) щуки

- Устойчивость экосистем изучают на уровне
- 1) биогеоценотическом
- 2) клеточном
- 3) организменном
- 4) биосферном

- Главной причиной резких колебаний численности жертв волков являются факторы
- 1) абиотические
- 2) биотические
- 3) антропогенные
- 4) первичные

- Агроценозы отличаются от естественных экосистем
- 1) отсутствием консументов
- 2) большим видовым разнообразием
- 3) не замкнутым круговоротом веществ
- 4) большей устойчивостью

- Продукт минерализации органического вещества живыми организмами
- 1) кислород
- 2) мочевина
- 3) метан
- 4) аммиак

- Причиной биологического регресса для многих современных животных является
- 1) уменьшение радиационного фона
- 2) вредное влияние повышенной активности Солнца
- 3) естественные катаклизмы, резко меняющие среду обитания
- 4) резкое изменение среды обитания под действием антропогенных факторов

- Иллюстрацией антропогенного воздействия на биогеоценозы является
- 1) заселение растительностью скальных пород
- 2) естественное зарастание мелких водоемов
- 3) вытеснение осинника еловым лесом
- 4) уничтожение естественных пастбищ в Австралии, вследствие расселения опунции

- Фактором, ограничивающим рост численности песцов в тундре, является
- 1) суровая зима
- 2) недостаток кормовой базы
- 3) недостаток питья
- 4) короткий световой день

- Определите ожидаемую массу продуцентов, если биомасса консументов II порядка равна 500 кг
- 1) 50 кг
- 2) 5 тонн
- 3) 50 тонн
- 4) 500 тонн

- Главная причина кислотных дождей — загрязнение атмосферы
- 1) оксидами серы
- 2) углекислым газом
- 3) метаном
- 4) фреонами

- Основная причина потери биологического разнообразия в биосфере
- 1) историческое старение и естественное вымирание вида
- 2) повышение уровня солнечной радиации
- 3) антропогенные факторы
- 4) изменение климата

- Взаимоотношения между рожью и васильками, растущими на одном поле - иллюстрация
- 1) мутуализма
- 2) комменсализма
- 3) конкуренции
- 4) паразитизма

- К консументам II порядка в биогеоценозе водоема относятся
- 1) растения, образующие фитопланктон
- 2) рыбы, питающиеся растительной пищей
- 3) плотоядные рыбы
- 4) бактерии, разлагающие ил на дне водоема

- Главным геологическим фактором, преобразующим облик Земли, является
- 1) изменение климата
- 2) деятельность живых организмов
- 3) извержение вулканов
- 4) изменение направления морских течений

- Ведущая роль в создании ноосферы по определению В.И. Вернадского принадлежит
- 1) солнцу
- 2) растениям
- 3) космосу
- 4) человеку

В1.

- **Укажите консументов в экосистеме**

1. Паразитические растения
2. Паукообразные
3. Цветковые растения
4. Насекомые
5. Деревья верхнего яруса
6. Плесневые грибы

В2

- **В агроэкосистеме картофельного поля, в отличие от экосистемы луга,**

1. Нет первичных консументов
2. Высокая численность особей продуцентов одного вида
3. Незамкнутый круговорот веществ
4. Преобладают растительноядные насекомые
5. Отсутствуют редуценты
6. Нарушена саморегуляция

В3

- **Установите последовательность этапов круговорота углерода в природе, начиная с поглощения углекислого газа**

А. потребление органических веществ консументами

Б. первичный синтез органических веществ

В. использование углекислого газа в процессе фотосинтеза

Г. аэробное окисление органических веществ и выделение углекислого газа

В4

- **Установите правильную последовательность звеньев в пищевой цепи, используя все названные объекты**

А. инфузория-туфелька

Б. сенная палочка

В. орел

Г. ворона

Д. беззубка

B5

- **Какие экологические факторы относят к антропогенным?**

1. Распашка целинных земель
2. Действие солнечного света
3. Изменение влажности
4. Повышение температуры
5. Загазованность атмосферы в крупных городах
6. Создание заповедников

В6

- **Установите последовательность звеньев биогеоценоза, начиная с лиственного опада**

А. лиственный опад

Б. крот

В. змея

Г. ястреб

Д. дождевой червь

В7

- **Установите последовательность ярусного расположения растений в широколиственном лесу, начиная с самых тенелюбивых растений**

А) липа

Б) рябина

В) мох

Г) крушина

Д) ветреница

ВДГБА

В8

- **Выберите из перечисленного списка млекопитающих консументов I порядка**

1. заяц-беляк
2. белый дельфин (белуха)
3. крот обыкновенный
4. пятнистая нерпа
5. канадский бобр
6. пятнистый олень

- Установите последовательность звеньев пищевой цепи моря,
- начиная с организмов, обладающих большей продуктивностью
- А) зоопланктон
- Б) мойва
- В) треска
- Г) фитопланктон
- Д) тюлень
- ГАБВД

- Установите последовательность звеньев в пищевой цепи наземного
- биогеоценоза, начиная с продуцентов
- А) растения
- Б) змеи
- В) лягушки
- Г) кузнечики
- Д) орлы
- АГВБД

- Установите последовательность звеньев пищевой цепи моря,
- начиная **с** организмов, Обладающих большей продуктивностью
- А) фитопланктон
- Б) зоопланктон
- В) дельфин
- Г) тунец
- Д) макрель
- АБДГВ

С4

- Объясните, почему происходит естественное зарастание пресного водоема.

С2

- **Найдите ошибки в приведенном тексте.**

1. Агробиоценоз характеризуется как устойчивая экосистема
2. В агробиоценозе большое разнообразие видов
3. В агробиоценозе преобладает монокультура
4. В такой экосистеме снижен возврат минеральных и органических веществ в почву
5. Дальнейший рост площади, занятой агроценозами, повышает устойчивость биосферы

Ответ

- 1. Агробиоценоз характеризуется как неустойчивая экосистема
- 2. В агробиоценозе маленькое разнообразие видов
- 5. Дальнейший рост площади, занятой агроценозами, понижает устойчивость биосферы

С4

- Как повлияет на круговорот углерода на Земле сокращение численности редуцентов?

С5

- Объясните роль бактерий в круговороте азота

Ответ

1. бактерии фиксируют атмосферный азот и переводят его в форму, усвояемую растениями
2. бактерии участвуют в минерализации органического вещества (белка) и образовании аммиака и нитратов
3. бактерии восстанавливают часть нитратов до элементарного азота, выделяющегося в атмосферу

С6

- Перечислите важные преимущества живого организма, как среды обитания.

Ответ

1. постоянство условий обитания
2. защита обитателей от возможных врагов
3. источник питания

С7

- Объясните, почему применение химических способов борьбы с насекомыми-вредителями опасно для широколиственного леса.

Ответ

1. исчезновение насекомых приведет к угнетению размножения насекомоопыляемых растений и их численность сократится
2. сократится количество растительноядных и насекомоядных животных, и нарушатся цепи питания
3. нарушится нормальный процесс почвообразования из-за гибели организмов, обитающих в почве

С8

- Объясните, почему человек должен затрачивать энергию для поддержания агроценозов.

Ответ

1. растения, выращиваемые человеком в агроценозе, созданы путем искусственного отбора и отвечают потребностям человека
2. они не выдерживают конкуренции с сорными растениями, возникшими в результате естественного отбора, и для обеспечения их роста человек должен постоянно затрачивать энергию (прополка, рыхление)
3. часть питательных элементов выносится с урожаем из агроценоза, и человек должен возмещать потери внесением удобрения

С9

- Объясните, какие изменения произойдут в биогеоценозе луга при перевыпасе скота.

Ответ

1. снижение обилия злаков и распространение непоедаемых животными растений
2. изменение видового состава сообщества с преобладанием растений, не образующих дернину
3. разрушение плодородного слоя почвы потоками воды или ветра, и образование пустошей

- Объясните, почему млекопитающие, обитающие в северных
- широтах, обладают относительно небольшими размерами
- выступающих частей тела.
- Ответ:
- **Содержание верного ответа и указания к оцениванию**
- (допускаются иные формулировки ответа, не искажающие его смысла)
- Элементы ответа:
- 1) у них уменьшаются поверхность тела.и теплоотдача
- 2) понижение теплоотдачи защищает организм от
- переохлаждений