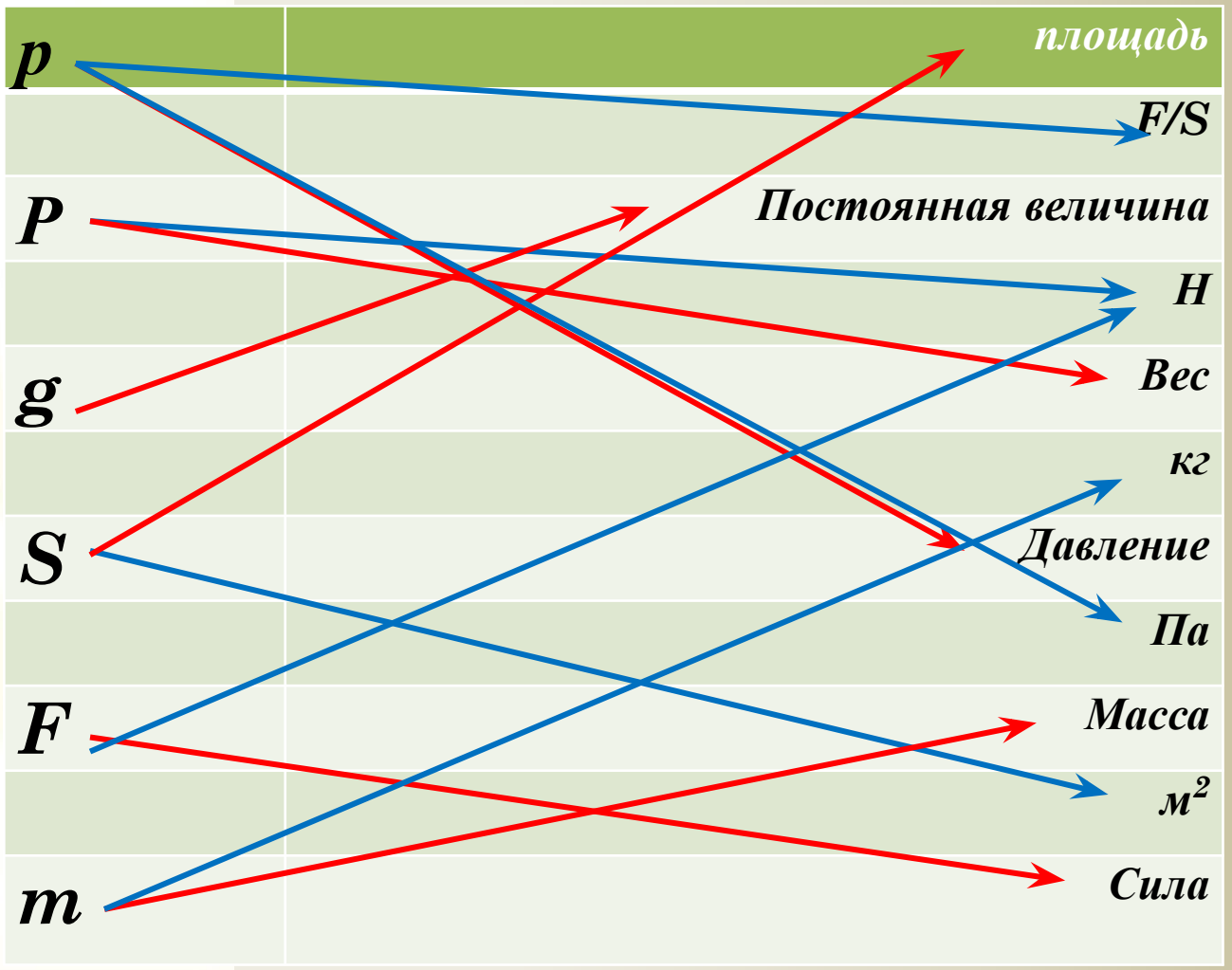

Найдите соответствие между величинами первого столбца и

1 вариант *2 вариант*

понятиями *формулами или единицами измерения*

- 6 баллов – «5»
- 5 баллов – «4»
- 3-4 балла – «3»
- 1-2 балла – «2»

Давление жидкости на дно и стенки сосуда

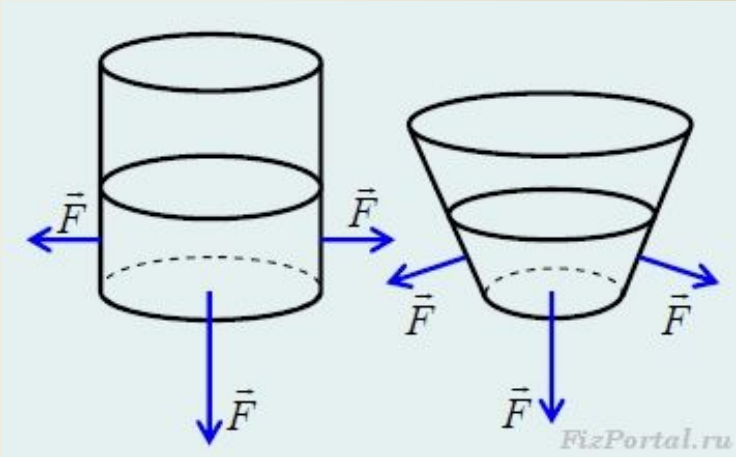

Давление на дне океана

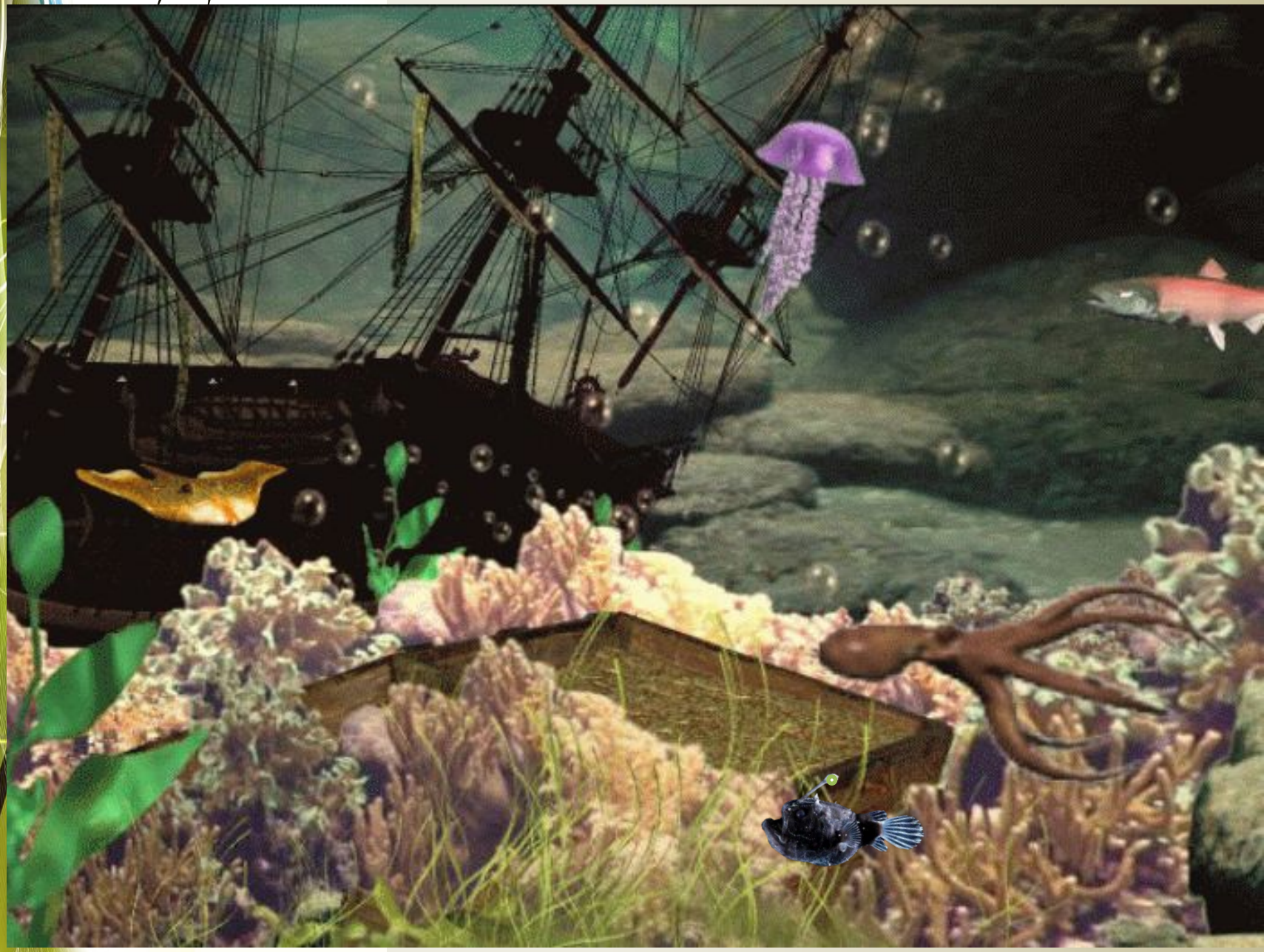

Глубина погружения

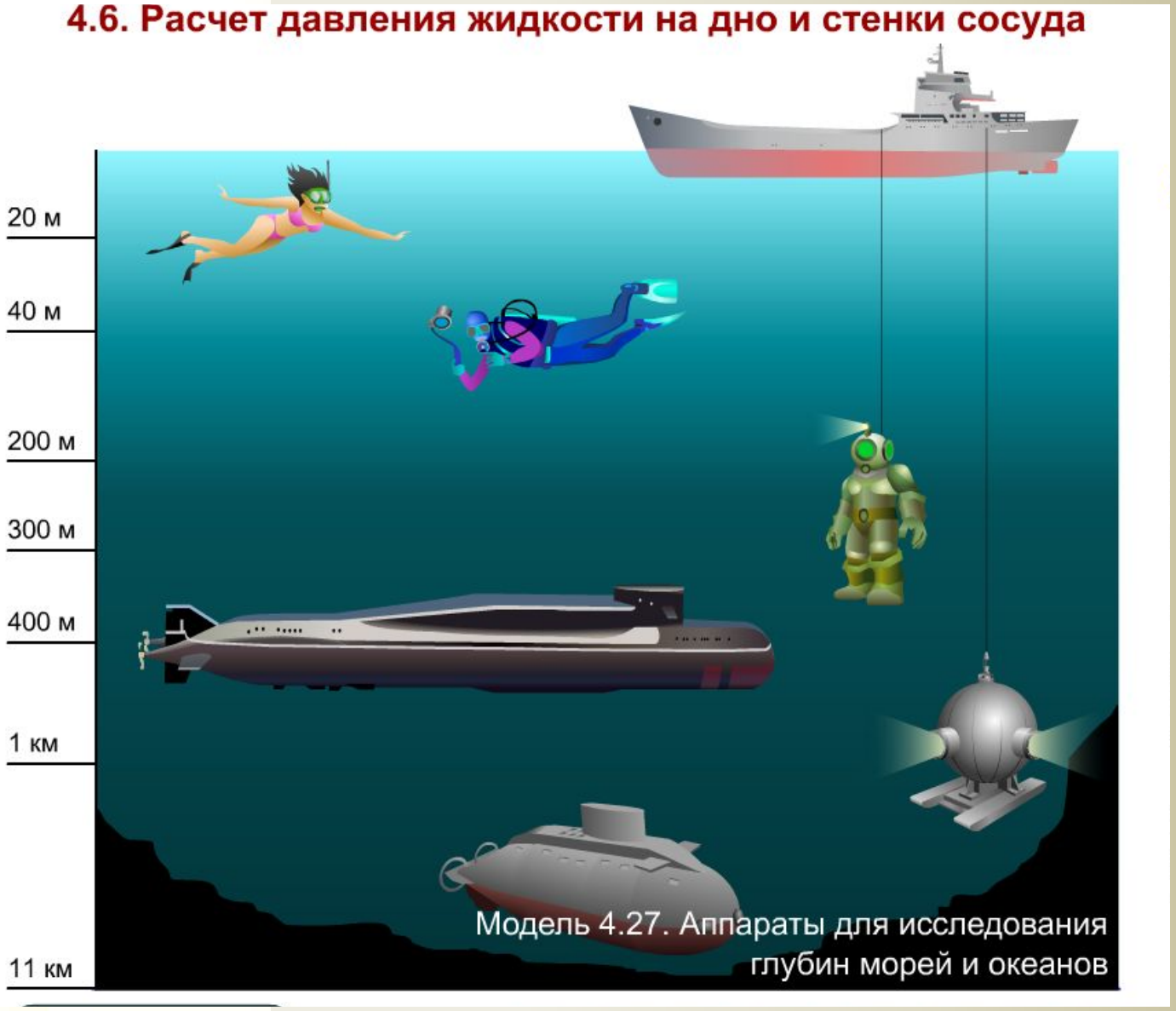

Закончите фразы

- Сегодня на уроке я узнал (не узнал)…
- На уроке мне было легко (сложно), потому что…
- Сегодня на уроке я смог…
- Сегодня на уроке мне было интересно…
- Больше всего мне понравилось…
- После урока мне захотелось…
- Я оцениваю свою работу…, потому что…