# Кроссворд

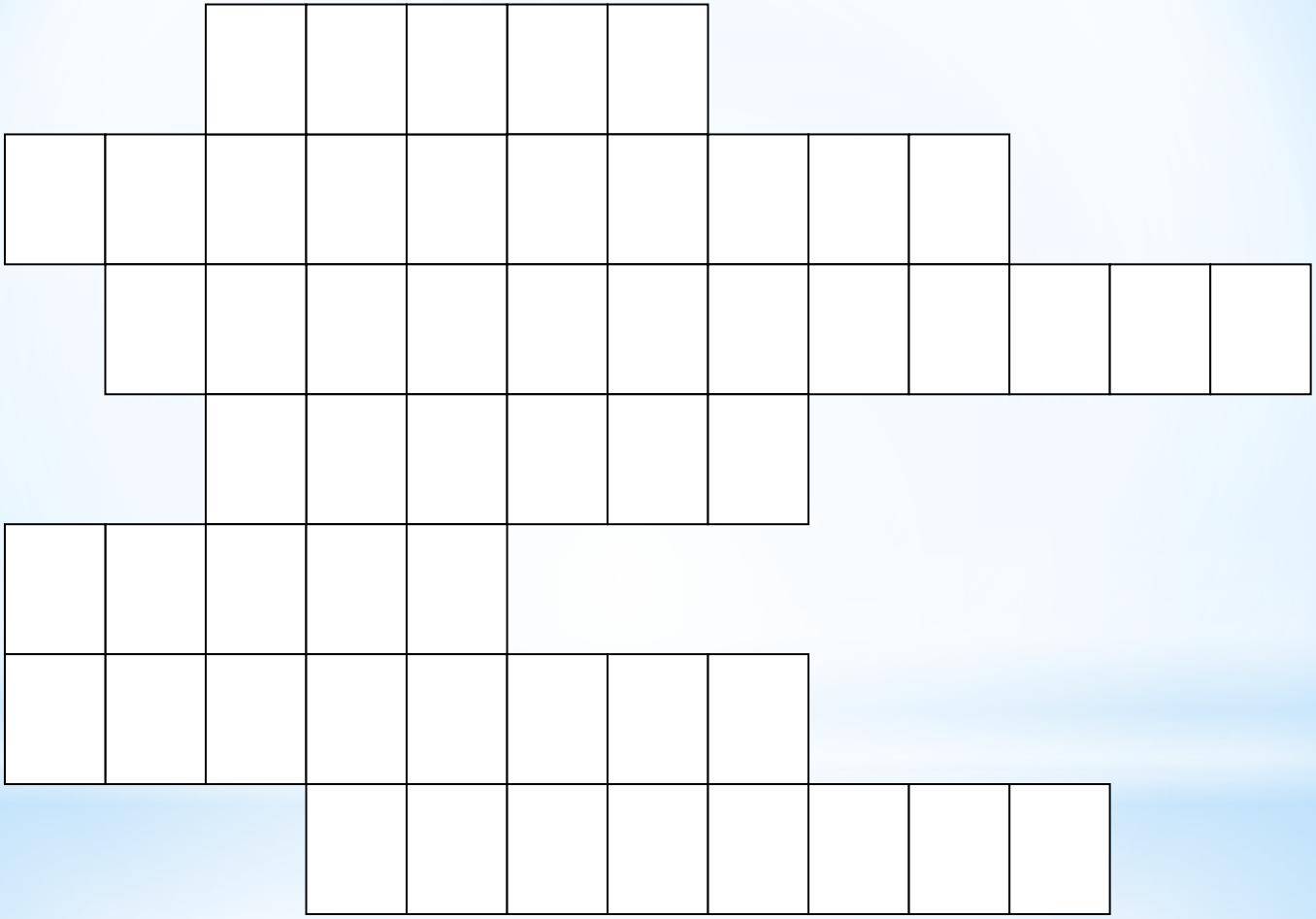

# Кроссворд

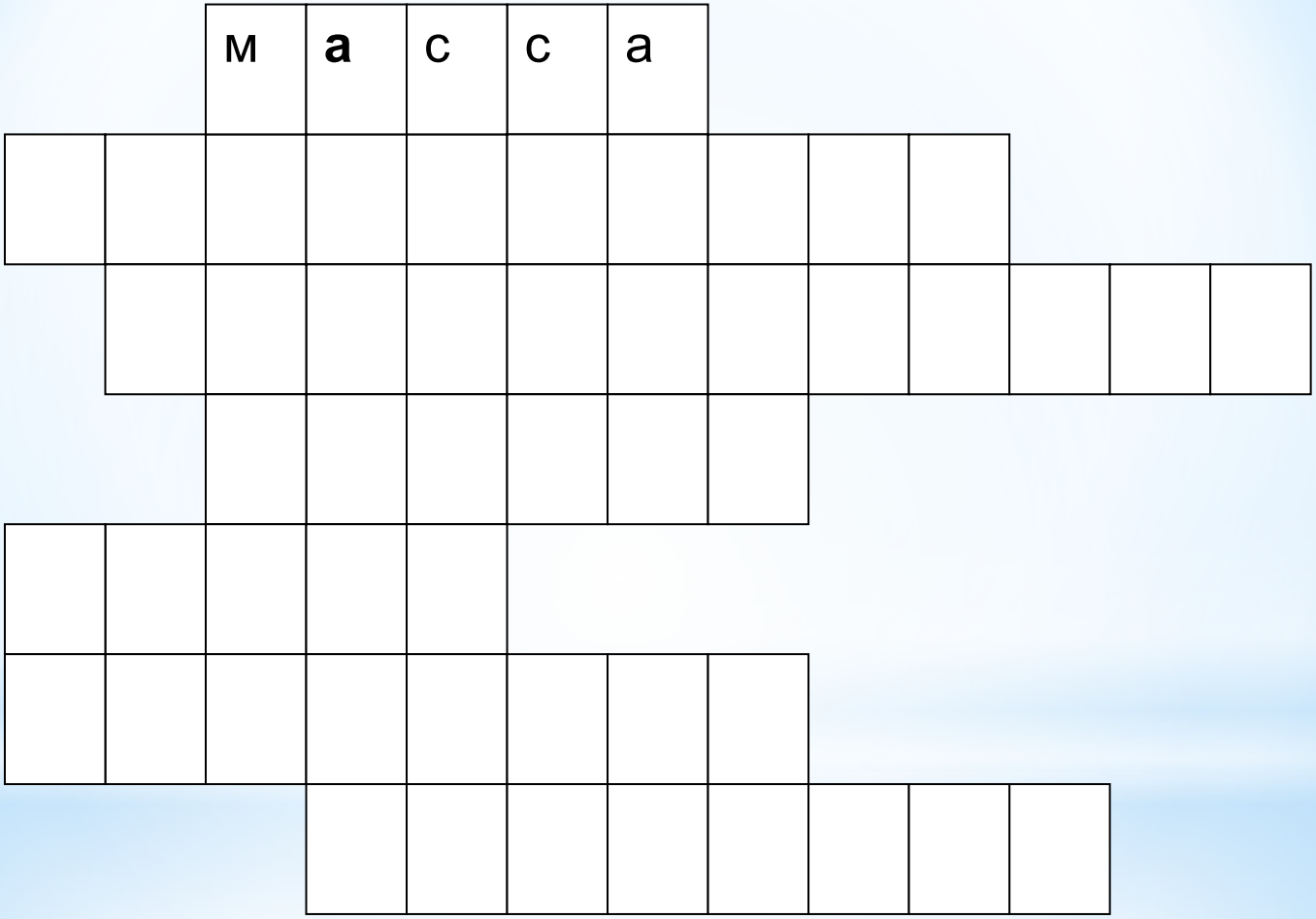

# Кроссворд

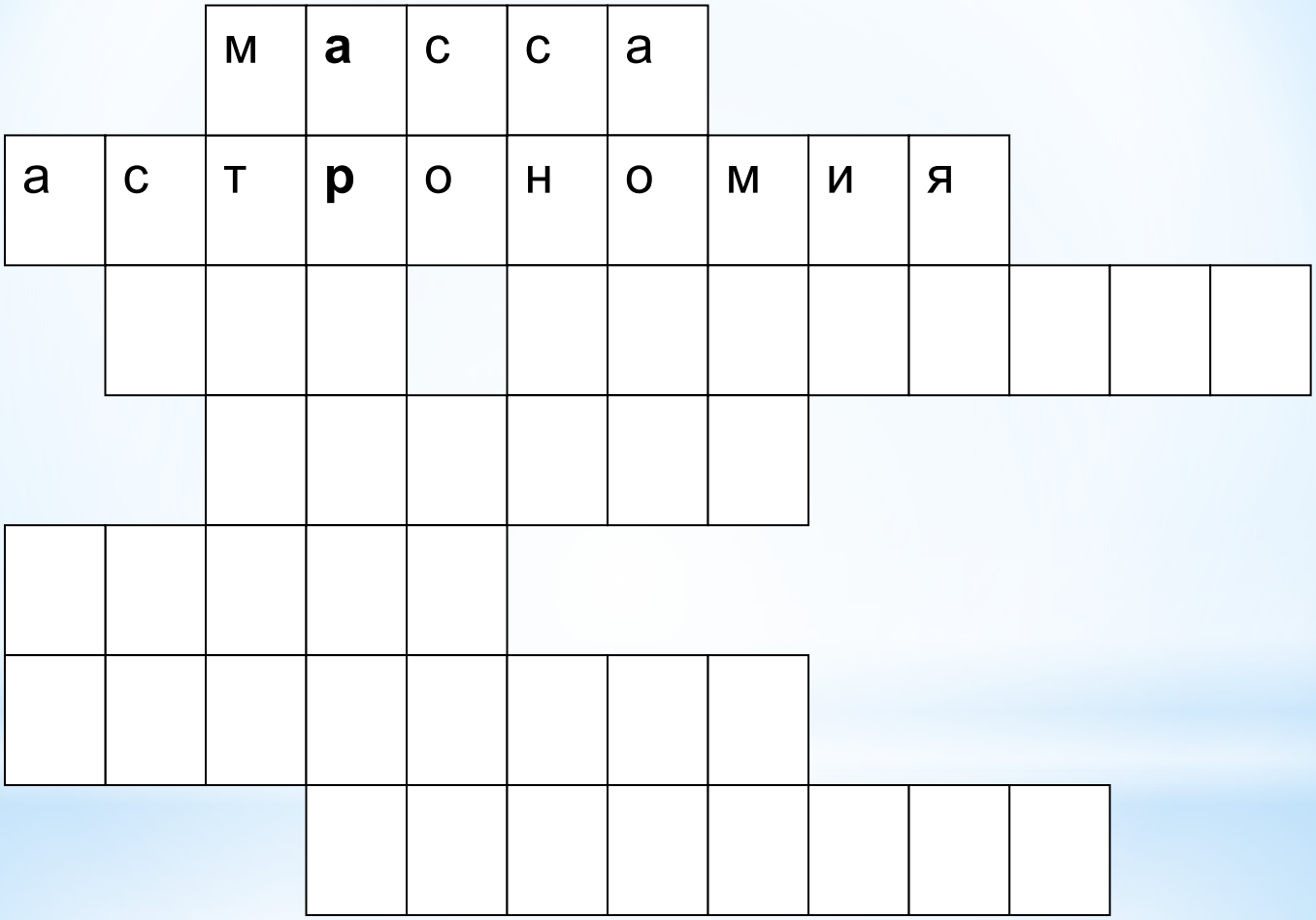

# Кроссворд

| | | | | | | | | | | | | |
|---|---|---|---|---|---|---|---|---|---|---|---|---|
| | | м | **а** | с | с | а | | | | | | |
| а | с | т | **р** | о | н | о | м | и | я | | | |
| | м | е | **х** | а | н | и | ч | е | с | к | о | е |
| | | | | | | | | | | | | |
| | | | | | | | | | | | | |
| | | | | | | | | | | | | |
| | | | | | | | | | | | | |

# Кроссворд

| | | | | | | | | | | | | |
|---|---|---|---|---|---|---|---|---|---|---|---|---|
| | | м | **а** | с | с | а | | | | | | |
| а | с | т | **р** | о | н | о | м | и | я | | | |
| | м | е | **х** | а | н | и | ч | е | с | к | о | е |
| | | ф | **и** | з | и | к | а | | | | | |
| | | | | | | | | | | | | |
| | | | | | | | | | | | | |
| | | | | | | | | | | | | |

# Кроссворд

| | | | | | | | | | | | | |
|---|---|---|---|---|---|---|---|---|---|---|---|---|
| | | м | **а** | с | с | а | | | | | | |
| а | с | т | **р** | о | н | о | м | и | я | | | |
| | м | е | **х** | а | н | и | ч | е | с | к | о | е |
| | | ф | **и** | з | и | к | а | | | | | |
| а | т | о | **м** | ы | | | | | | | | |
| | | | | | | | | | | | | |
| | | | | | | | | | | | | |

# Кроссворд

| | | | | | | | | | | | | |
|---|---|---|---|---|---|---|---|---|---|---|---|---|
| | | м | **а** | с | с | а | | | | | | |
| а | с | т | **р** | о | н | о | м | и | я | | | |
| | м | е | **х** | а | н | и | ч | е | с | к | о | е |
| | | ф | **и** | з | и | к | а | | | | | |
| а | т | о | **м** | ы | | | | | | | | |
| м | о | л | **е** | к | у | л | а | | | | | |
| | | | | | | | | | | | | |

# Кроссворд

| | | | | | | | | | | | | |
|---|---|---|---|---|---|---|---|---|---|---|---|---|
| | | м | **а** | с | с | а | | | | | | |
| а | с | т | **р** | о | н | о | м | и | я | | | |
| | м | е | **х** | а | н | и | ч | е | с | к | о | е |
| | | ф | **и** | з | и | к | а | | | | | |
| а | т | о | **м** | ы | | | | | | | | |
| м | о | л | **е** | к | у | л | а | | | | | |
| | | | **д** | а | в | л | е | н | и | е | | |

# Тема урока «Закон Архимеда»

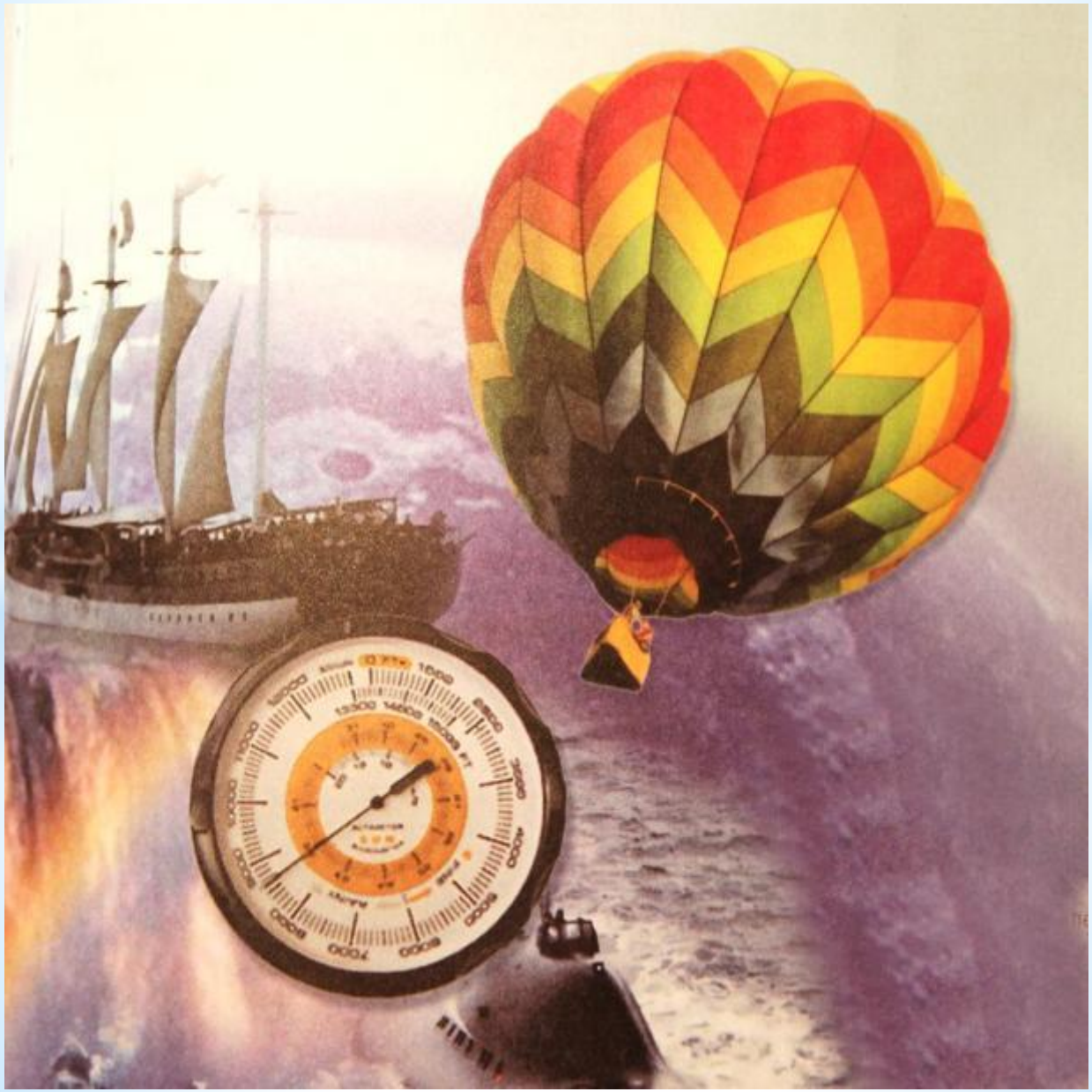

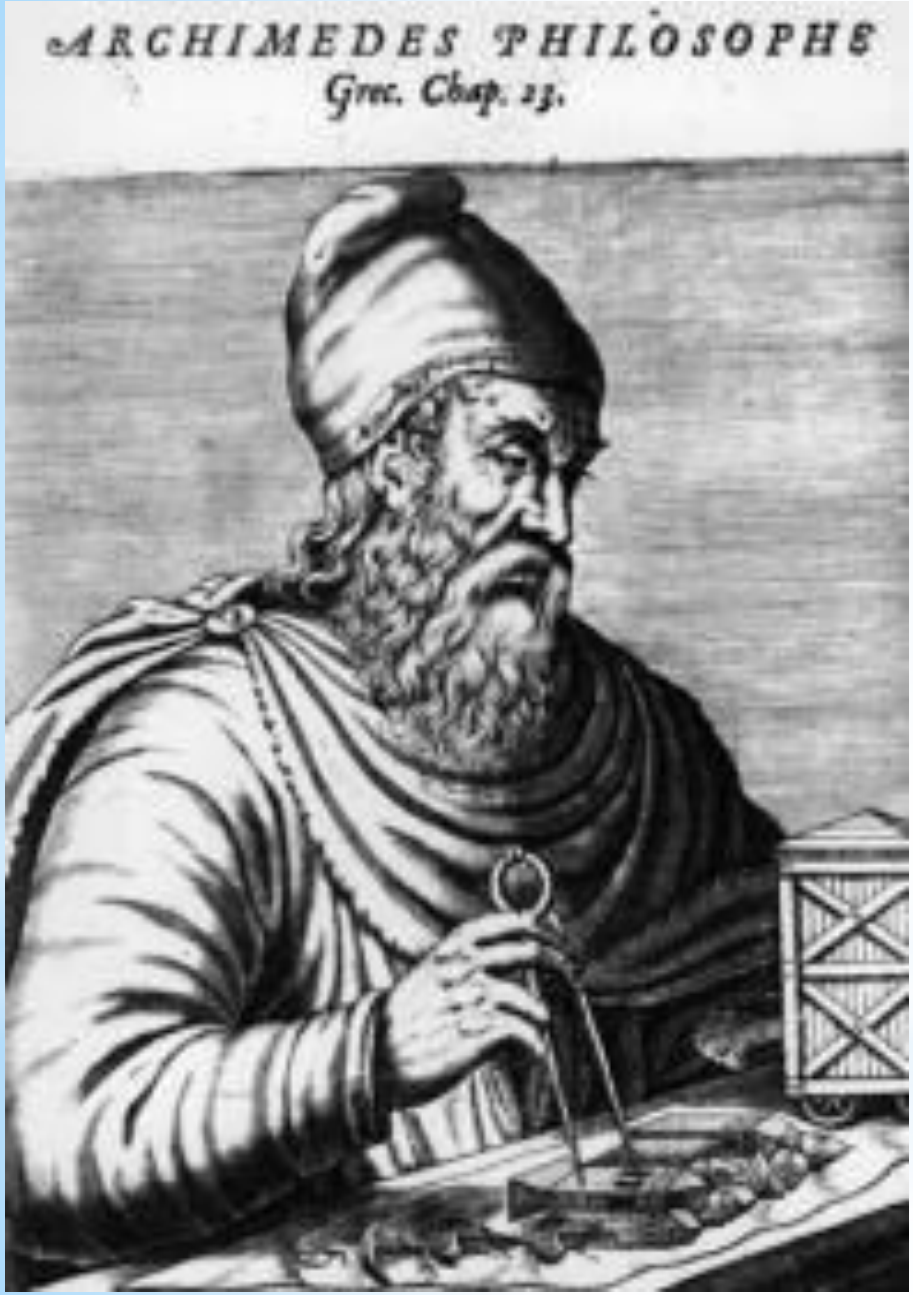


*Мы обязаны Архимеду фундаментом учения о равновесии жидкостей.*

*Ж. Лагранж*

Какая сила называется выталкивающей ?

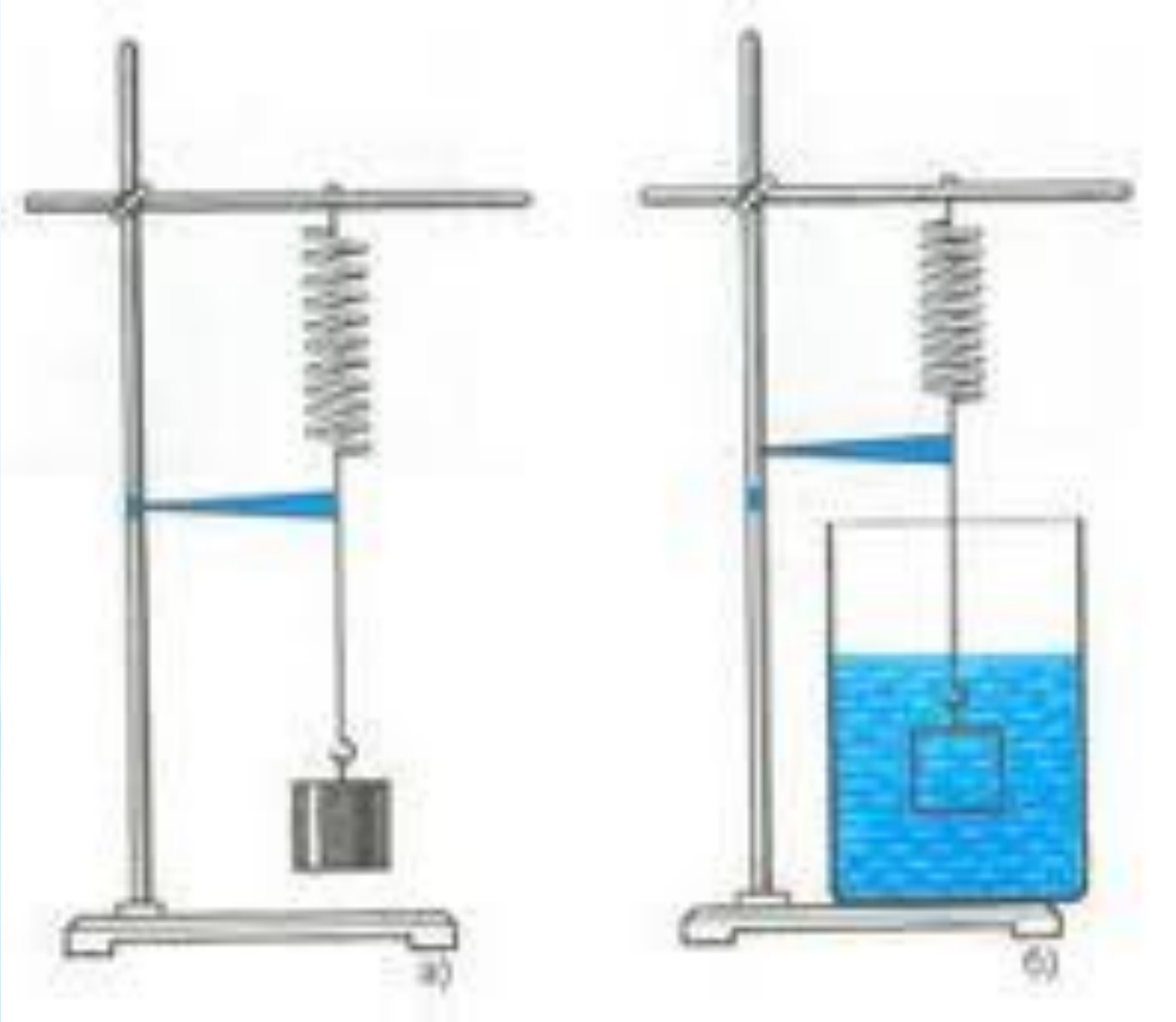

Сила, выталкивающая тело из жидкости или газа, называется выталкивающей или архимедовой.

# Куда направлена выталкивающая сила ?

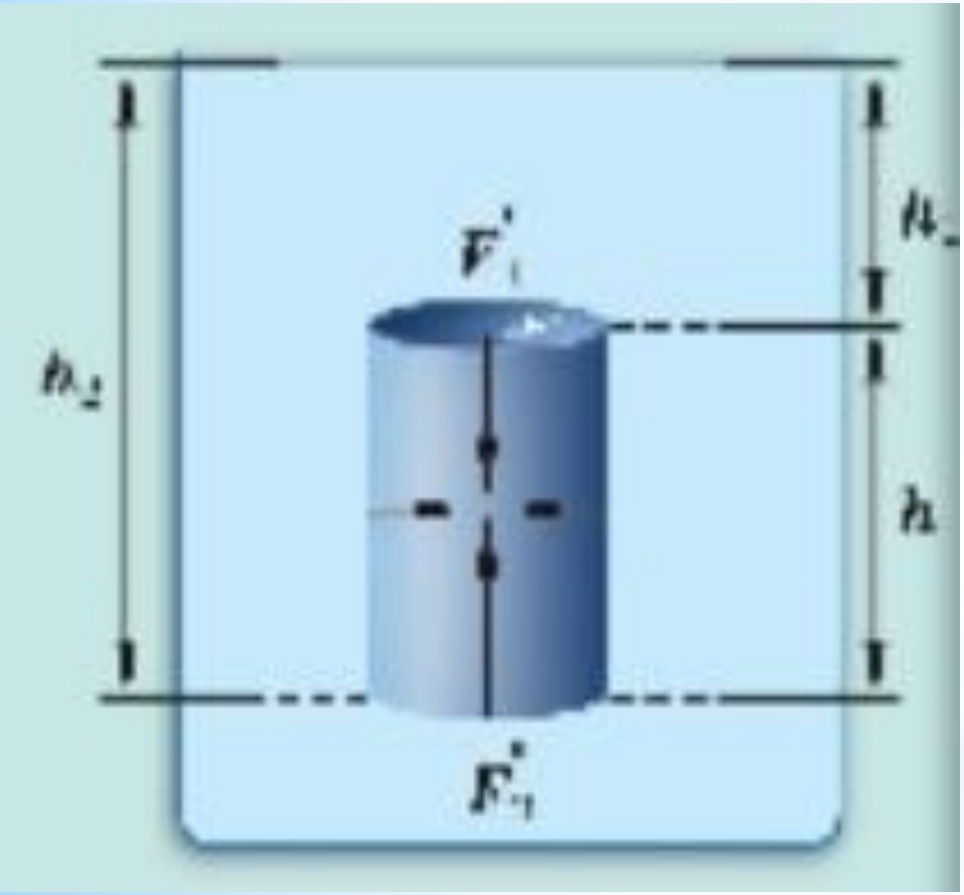

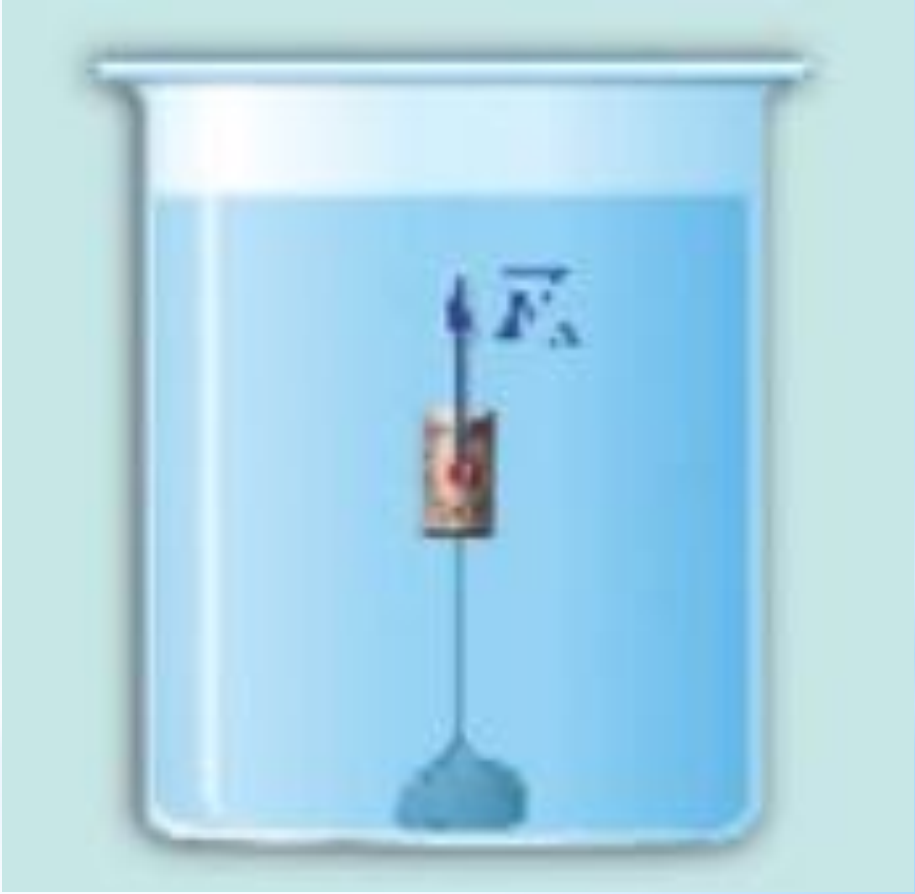

## Как читается закон Паскаля?

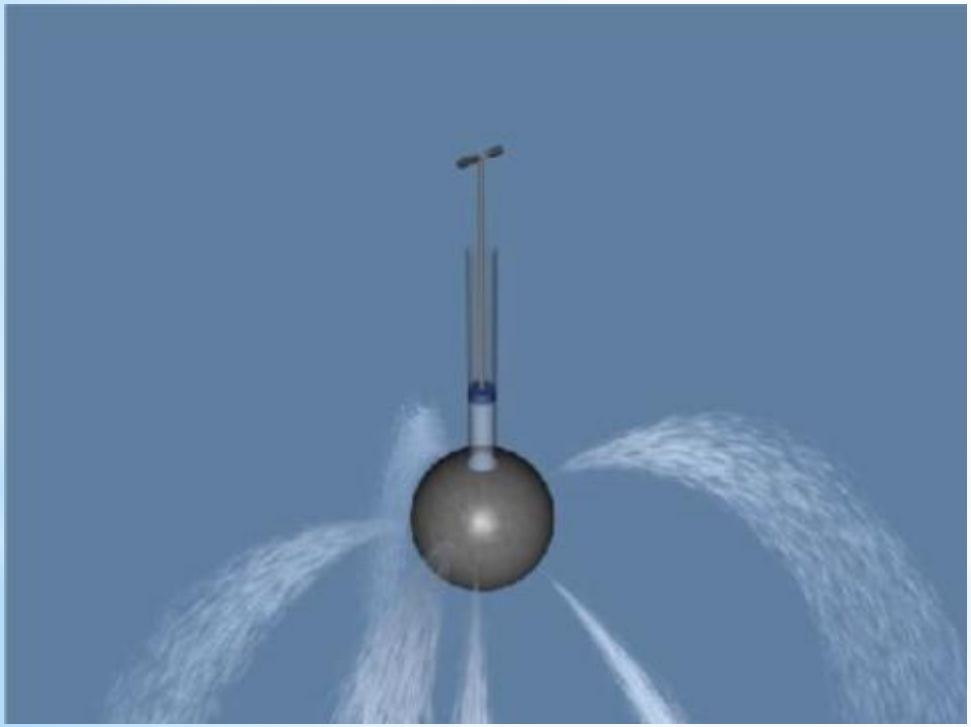

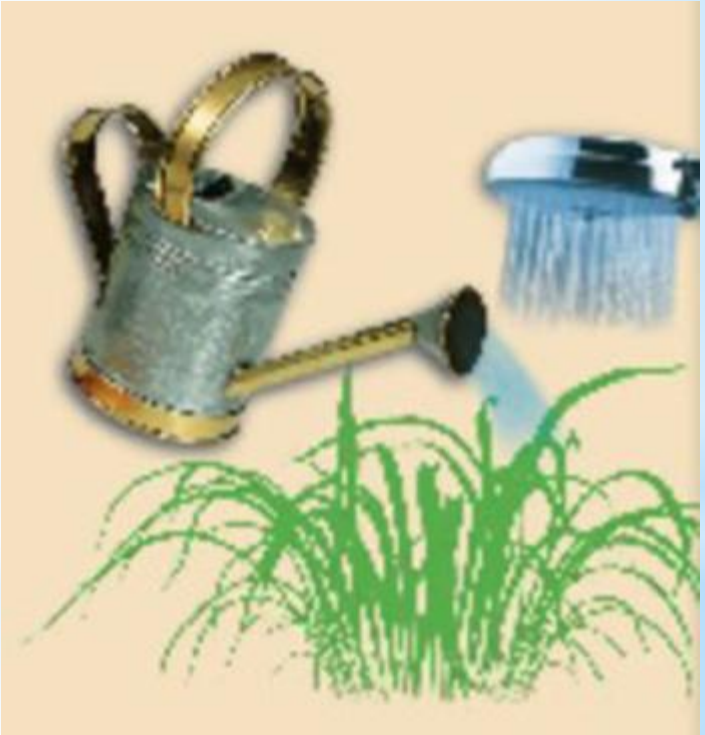

**Давление, производимое на жидкость или газ, передается в любую точку одинаково во всех направлениях.**

## По какой формуле рассчитывается выталкивающая сила ?

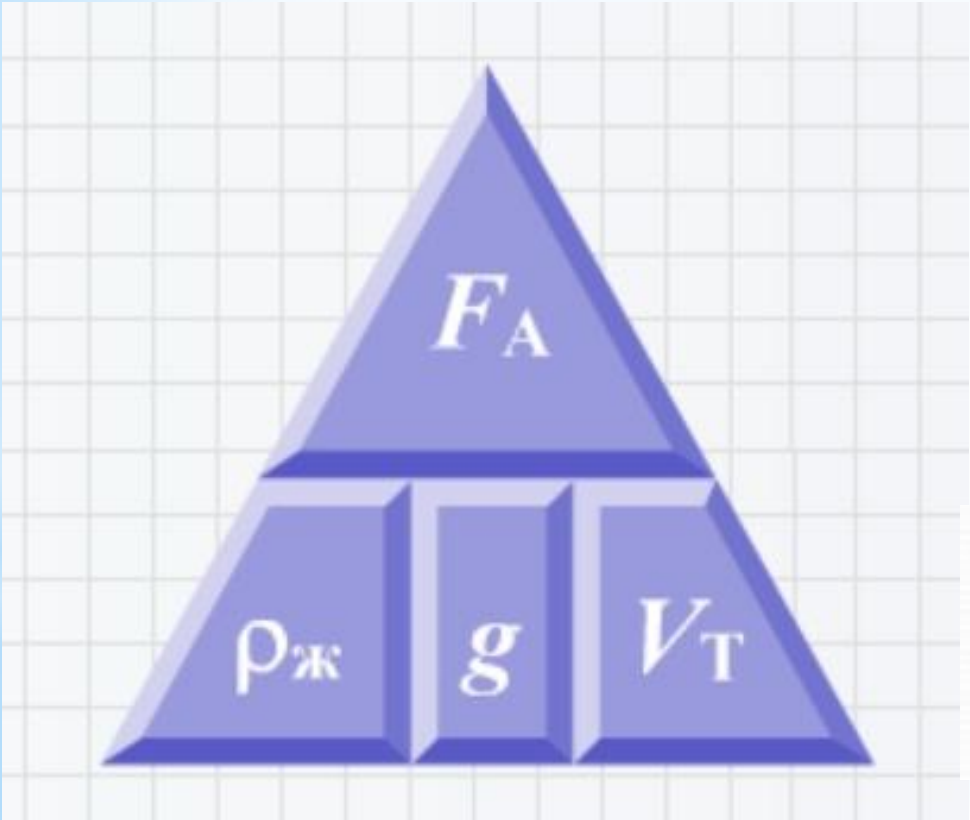


Fa = Pж

$$F_A = \rho_{ж} V_m g$$

# Открытие закона Архимеда

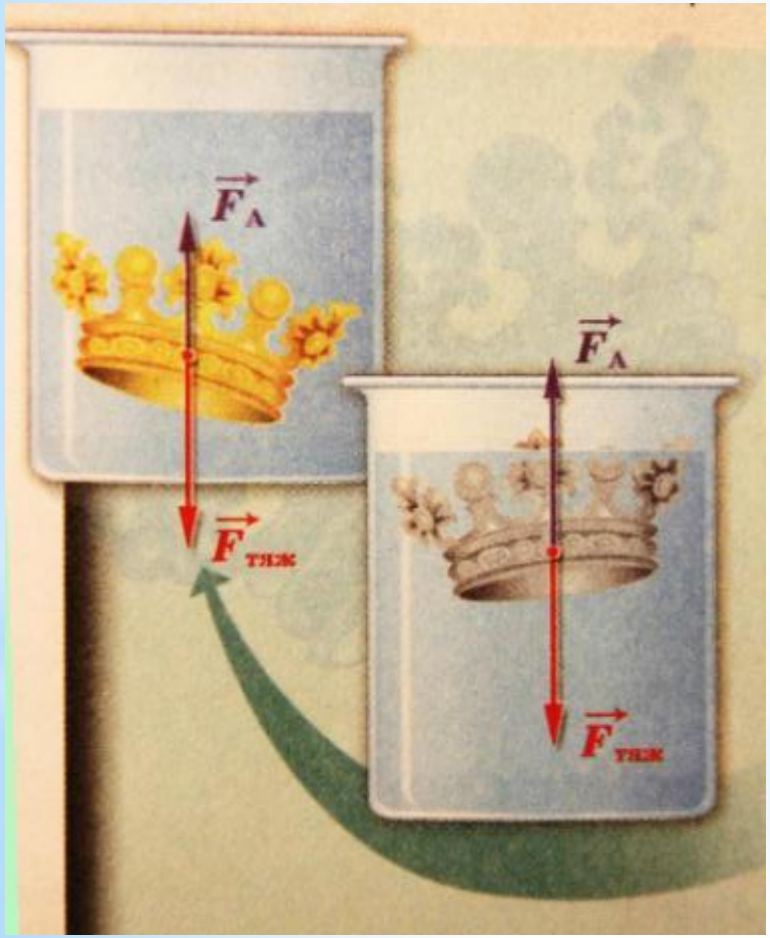


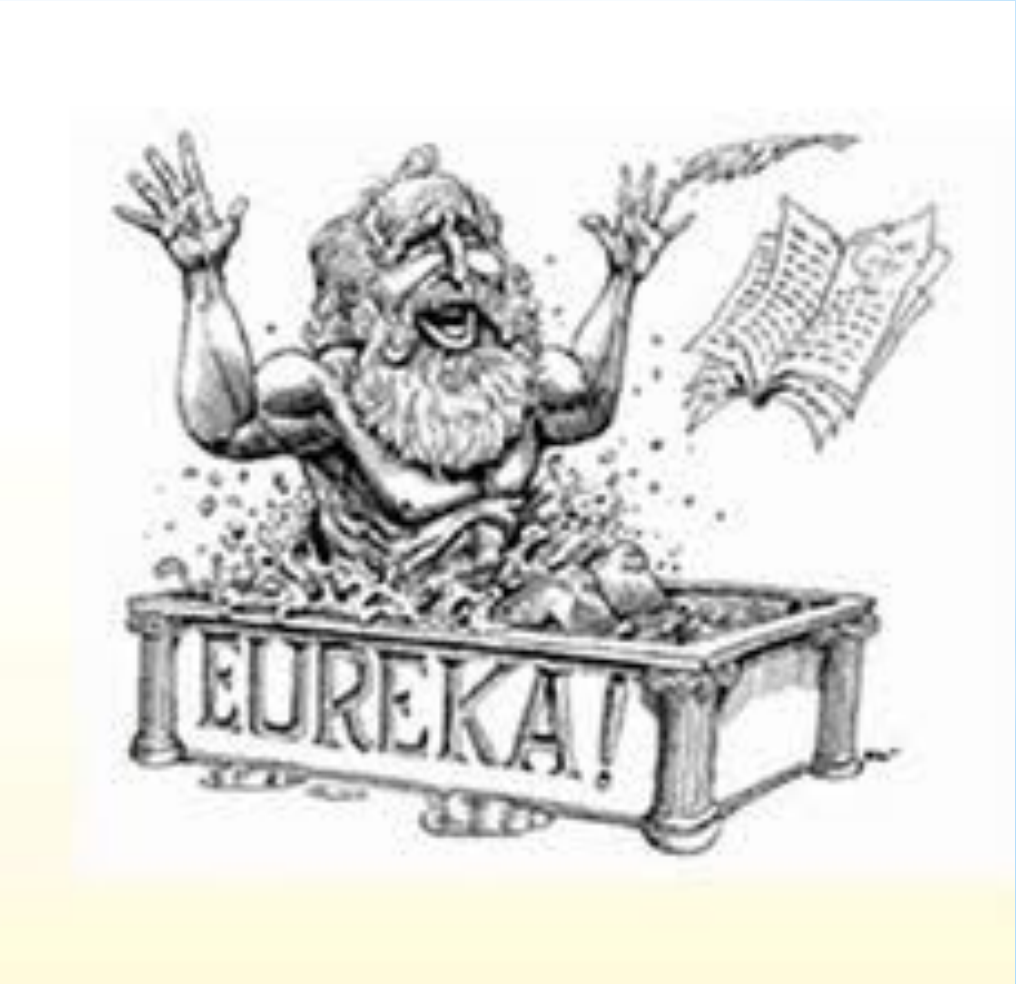

# Русские ученые

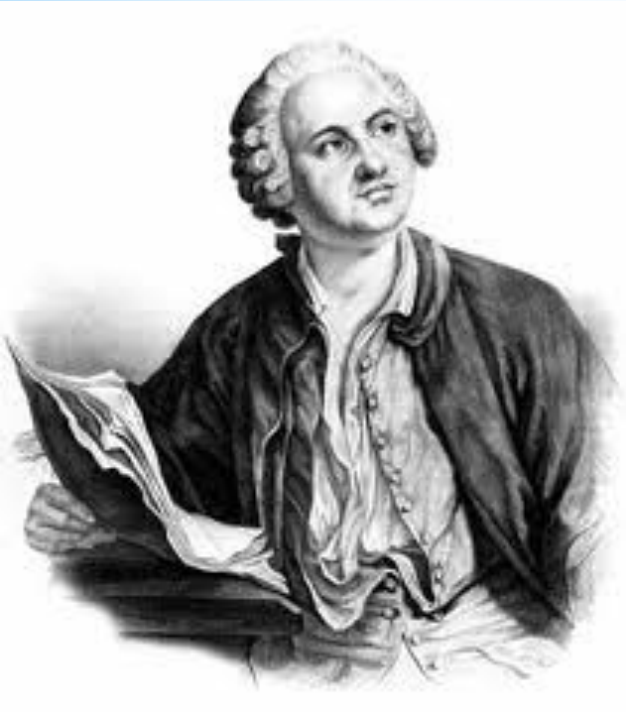

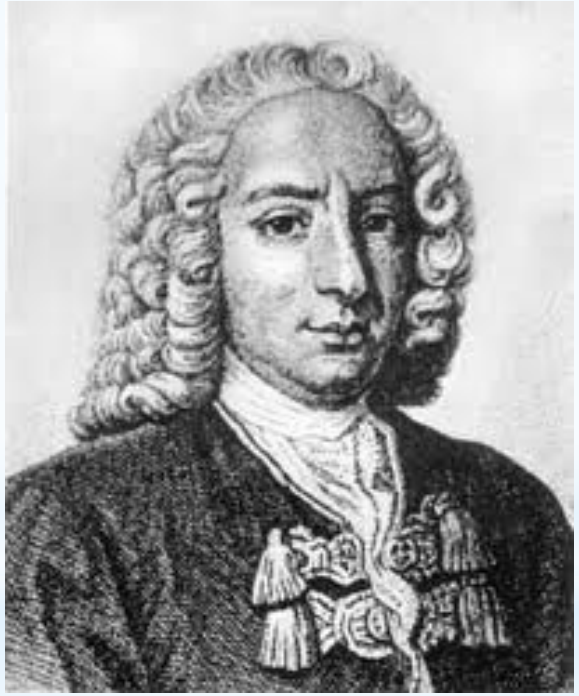

Ломоносов М.В.
1711 – 1765

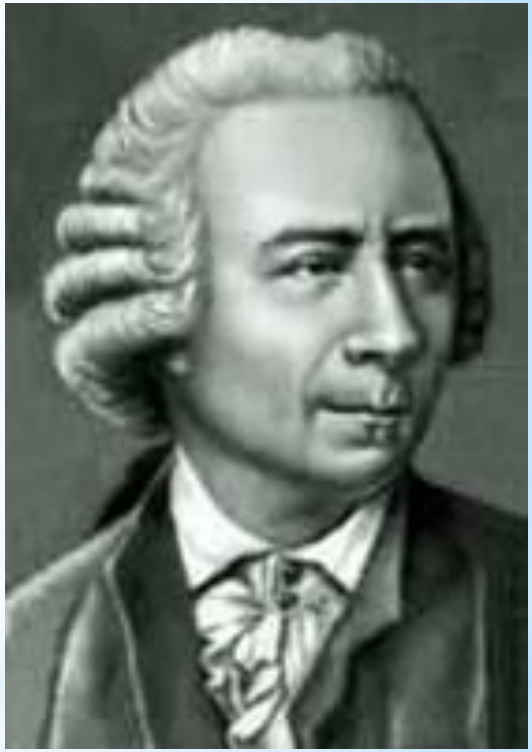

Эйлер Л.
1707 - 1783

Бернулли Д.
1700 - 1772

# Экспериментальная проверка закона Архимеда

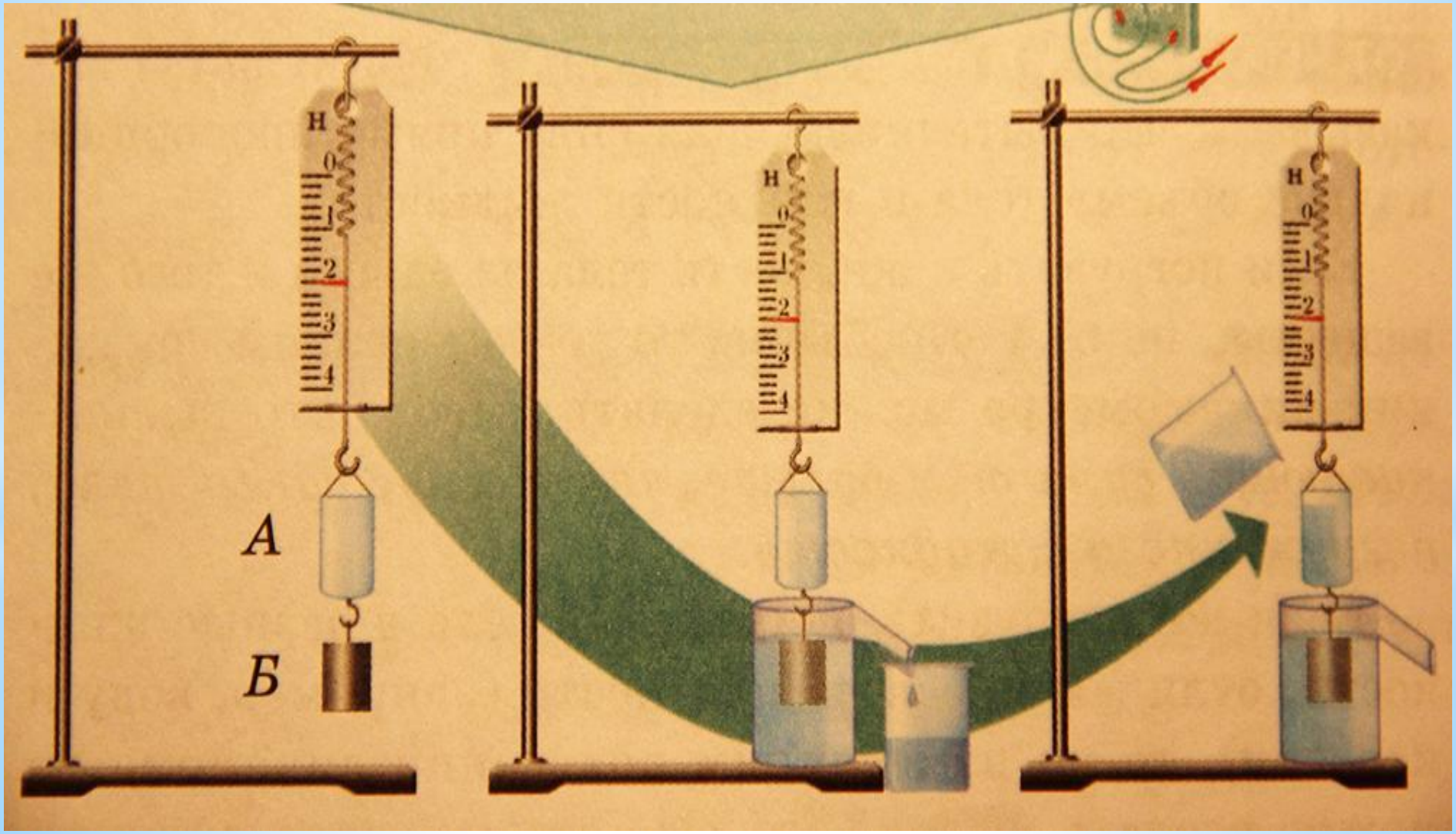

# Работа в группах (исследование)

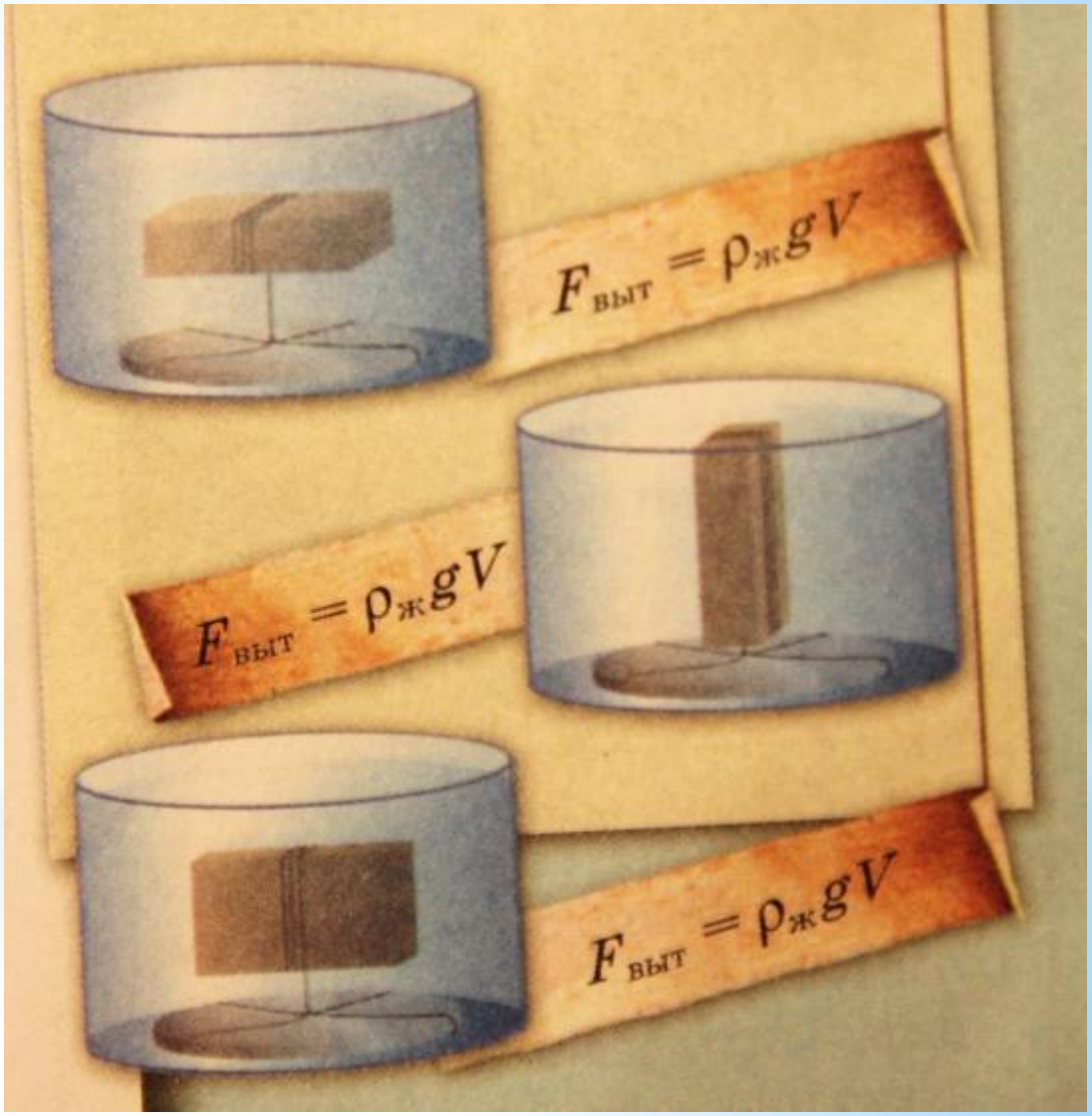

От чего зависит сила Архимеда ?

От чего не зависит сила Архимеда ?

# Экспериментальная работа

1 группа – зависимость от плотности вещества;

2 группа – зависимость от объема тела;

3 группа – зависимость от плотности жидкости;

4 группа – зависимость от формы тела;

5 группа – зависимость от объема погруженной части;

6 группа – зависимость от глубины погружения

# Систематизация знаний

| Архимедова сила | |
|---|---|
| Не зависит | Зависит |
| От формы тела | От объема тела |
| От плотности тела | От плотности жидкости |
| От глубины погружения | От объема погруженной части тела |

# Формулировка закона Архимеда

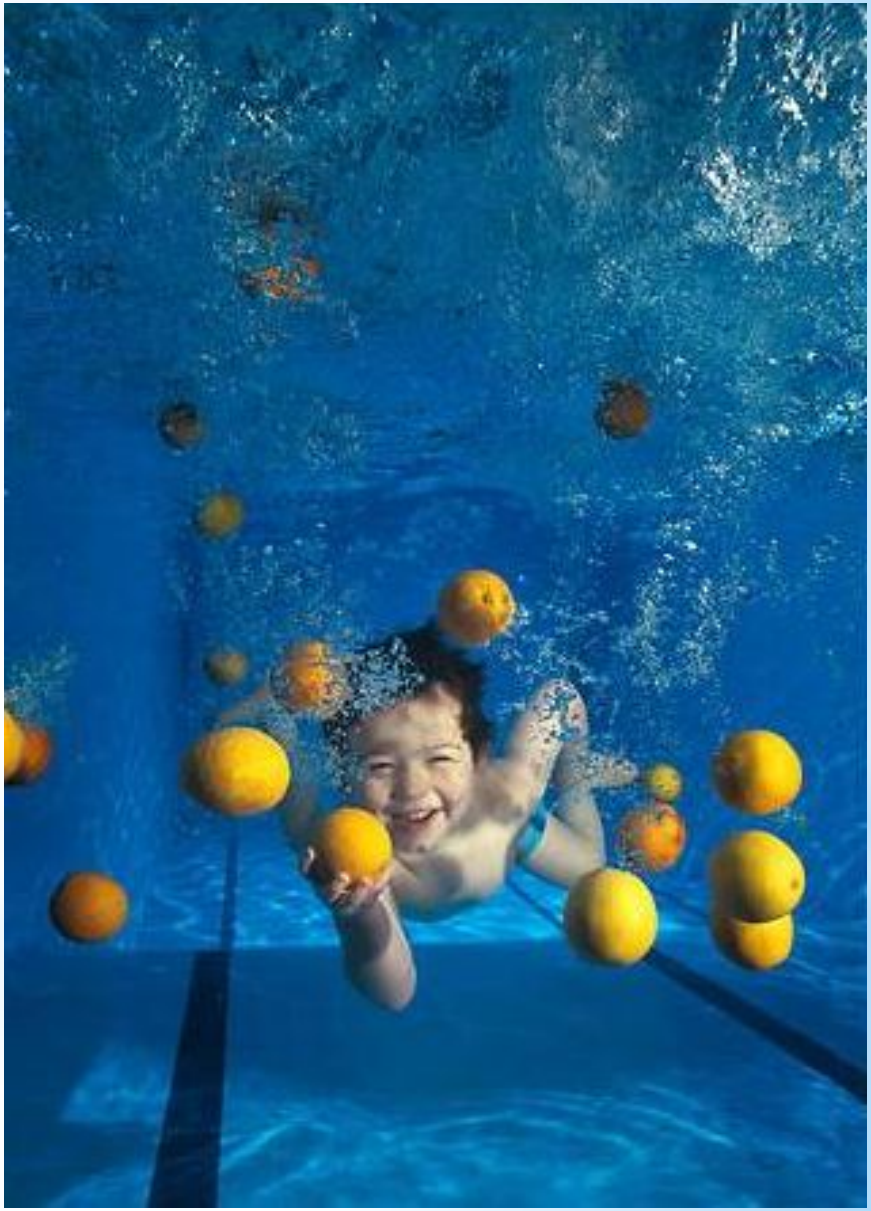

Тело, находящееся в жидкости (или газе), теряет в своем весе столько, сколько весит жидкость (или газ) в объеме, вытесненном телом.

# Физкультминутка

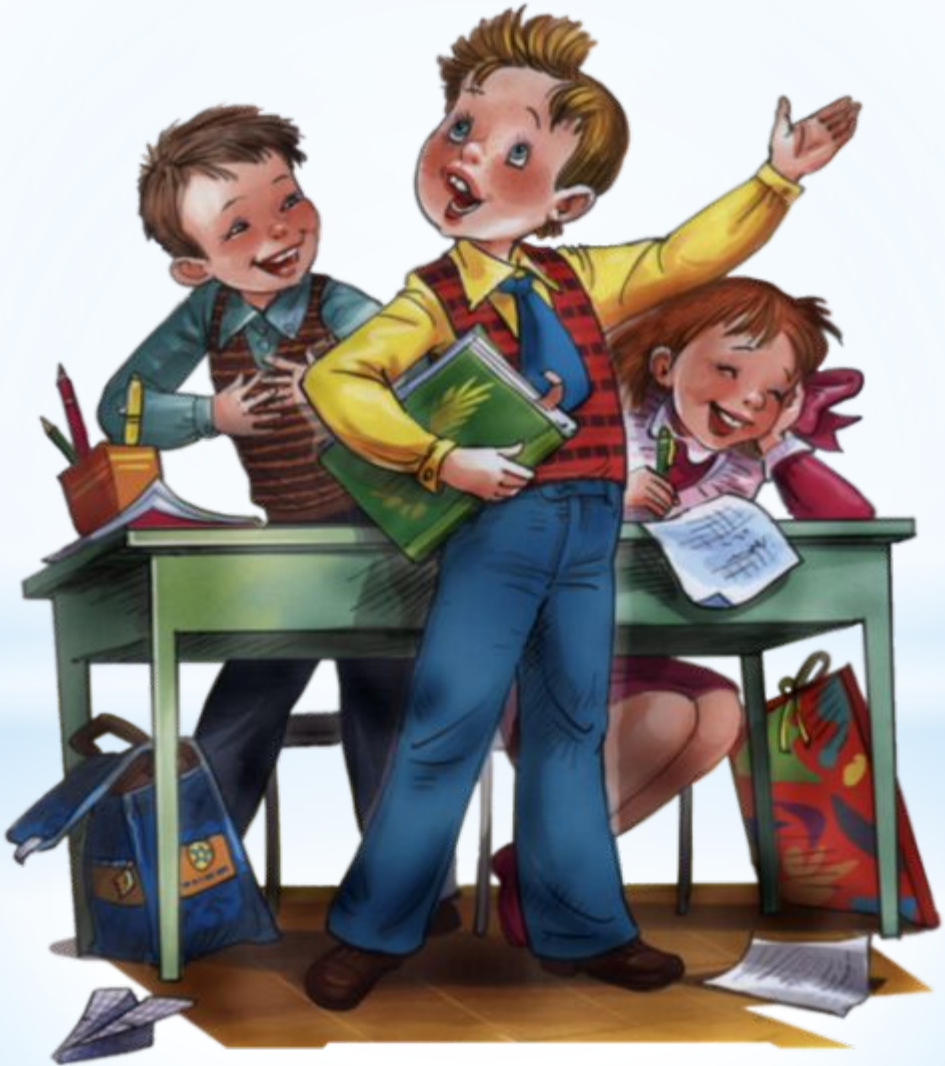

# Эстафета «Кто быстрее ?»

V m F h
g P ρ p

Остров величин

m =ρv F=ρжgVт
P=mg Fa=Pж
p=ρgh

Остров формул

# Решение задач

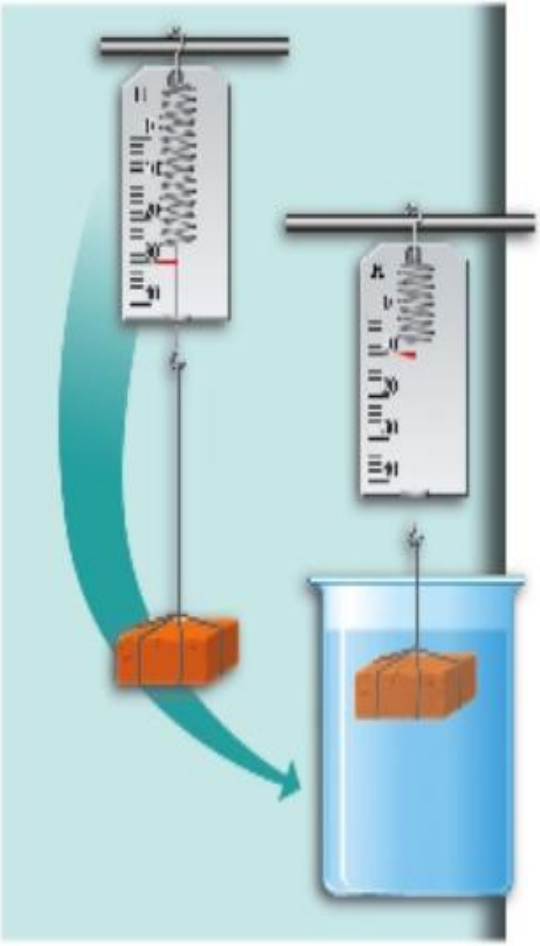

**Вес кирпича в воздухе 30 Н, а в воде – 10Н. Чему равна действующая на кирпич архимедова сила?**

Дано:

$P_в = 30$ Н

$P_ж = 10$ Н

---

$F_А$ – ?

Решение:

# Решение задач

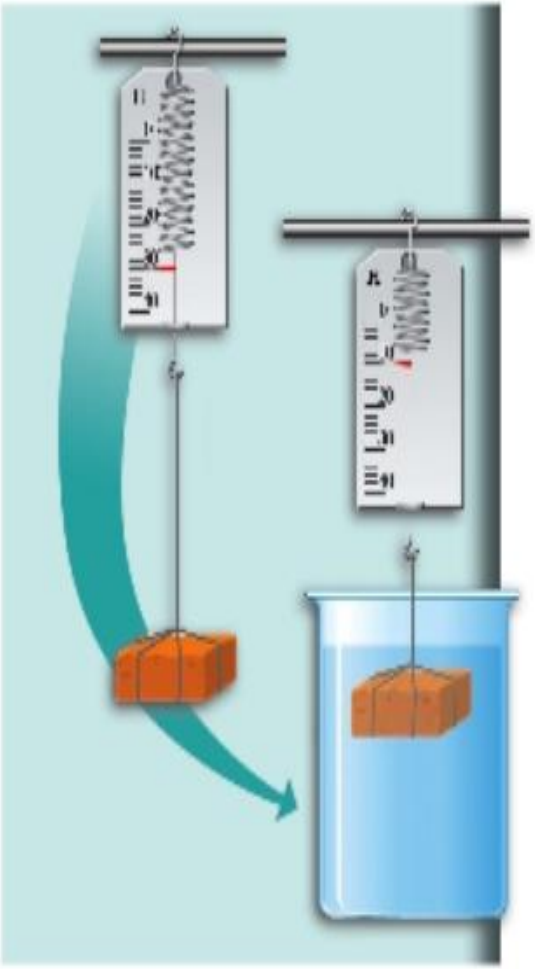

**Вес кирпича в воздухе 30 Н, а в воде – 10Н. Чему равна действующая на кирпич архимедова сила?**

Дано:

$P_в = 30$ Н

$P_ж = 10$ Н

---

$F_А$ – ?

Решение:

$F_А = P_в - P_ж$;

$F_А = 30$ Н – 10 Н = 20 Н.

Ответ: $F_А = 20$ Н.

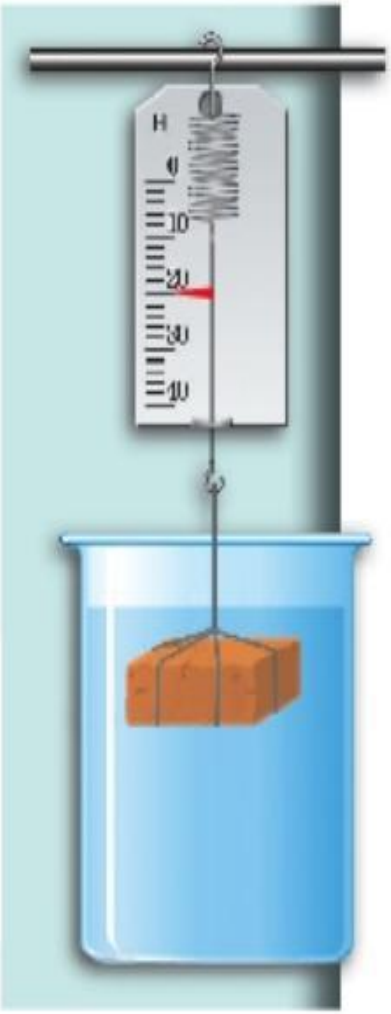

**На погруженный в воду кирпич действует выталкивающая сила, равная 20Н. Чему равен объем этого кирпича ?**

Дано:

$F_A = 20$ Н

$\rho_ж = 1000 \frac{кг}{м^3}$

---

$V_к$ – ?

Решение:

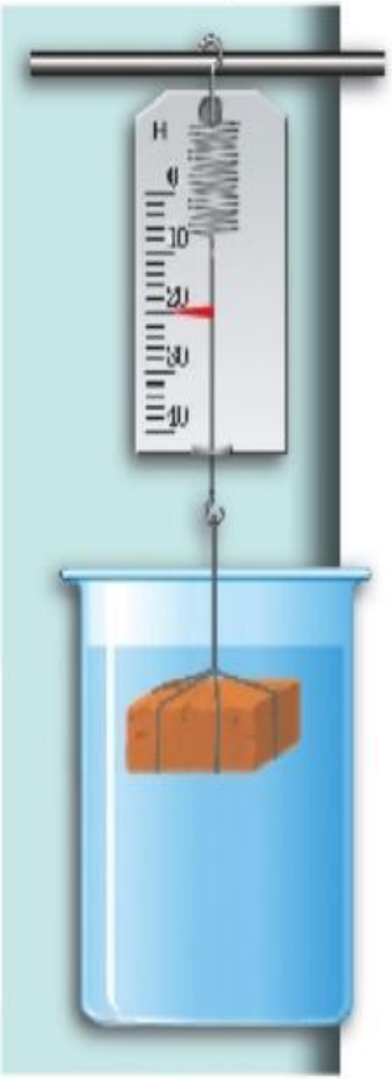

**На погруженный в воду кирпич действует выталкивающая сила, равная 20Н. Чему равен объем этого кирпича ?**

Дано:

$F_А = 20$ Н

$\rho_ж = 1000 \frac{кг}{м^3}$

$V_к$ – ?

Решение:

$F_А = \rho_ж g V_к;$

$V_к = \frac{F_А}{\rho_ж g};$

$V_к = \frac{20\ Н}{1000 \frac{кг}{м^3} \cdot 10 \frac{Н}{кг}} \approx 0{,}002\ м^3 = 2\ дм^3.$

**Ответ**: $V_к \approx 2\ дм^3$.

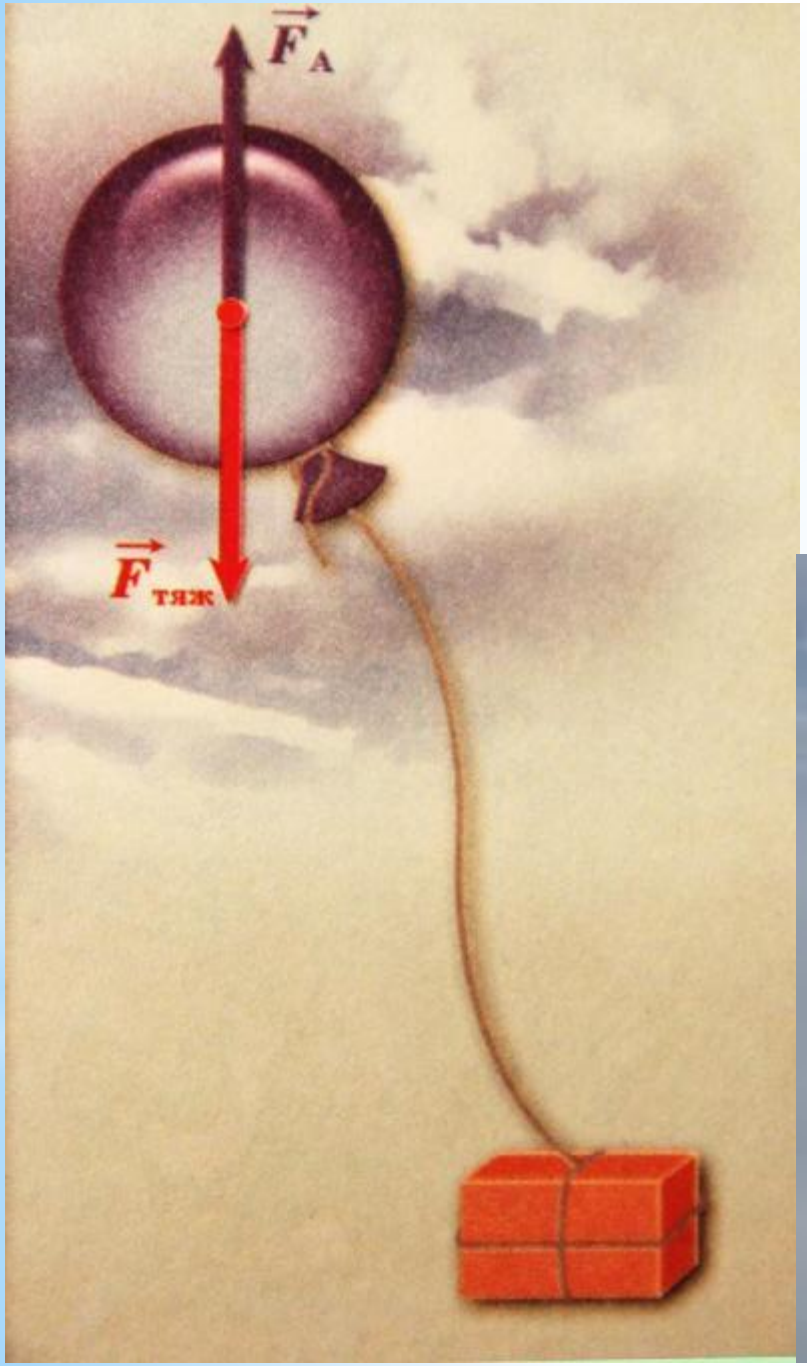


# Выталкивающая сила в газах

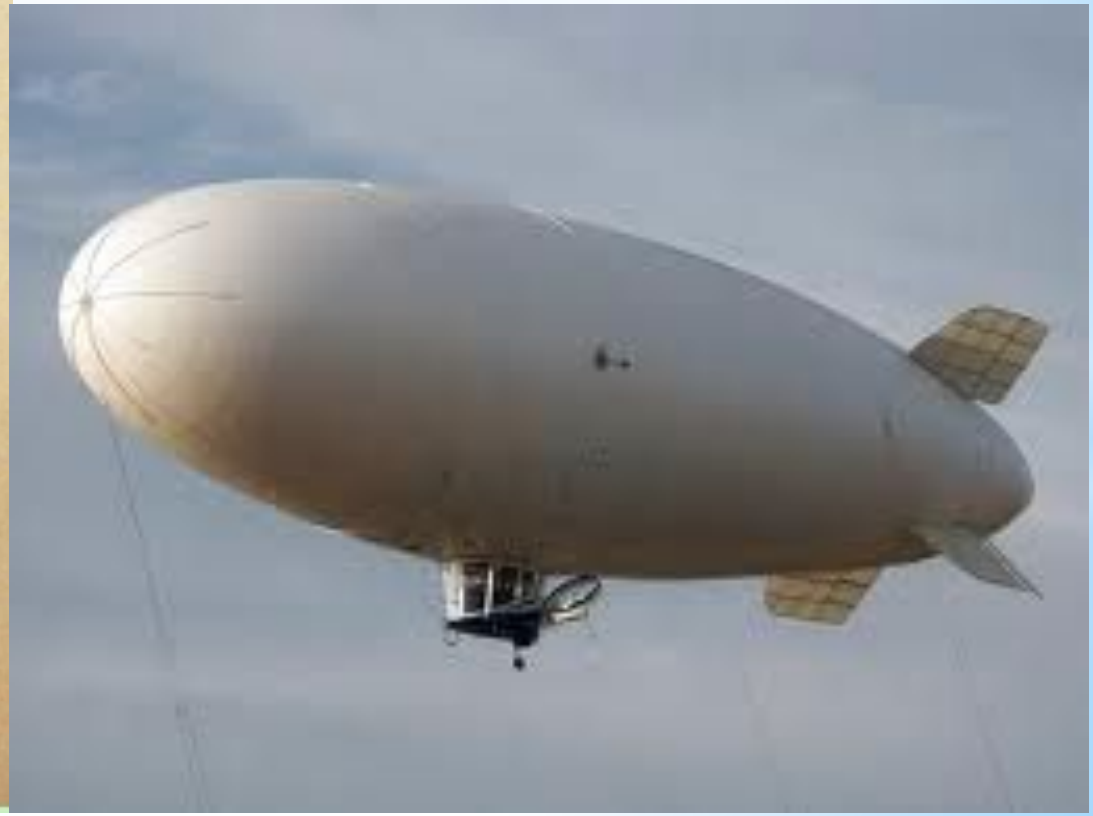

# Подведение итогов:

Что вы узнали сегодня на уроке?

Чему научились?

Что для вас было наиболее сложным?

С каким настроением вы уйдёте с урока?

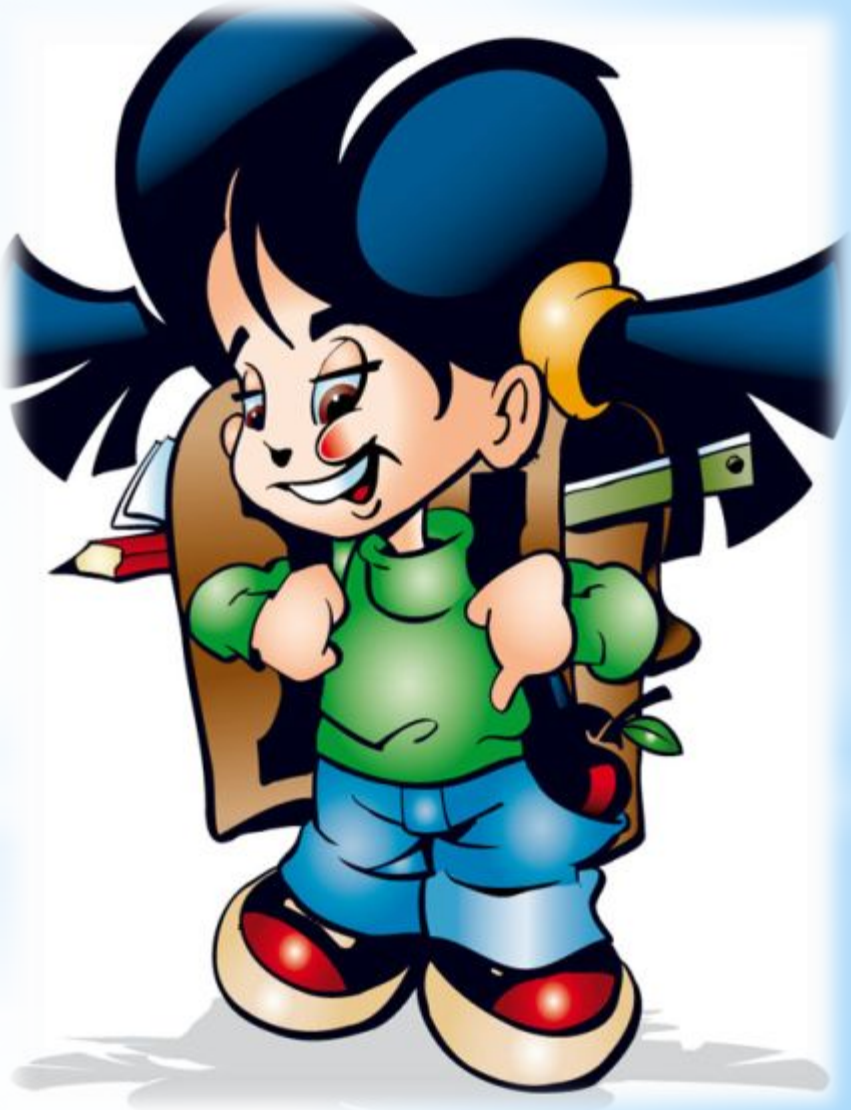

# Домашнее задание:

§ 48,49 упр.24

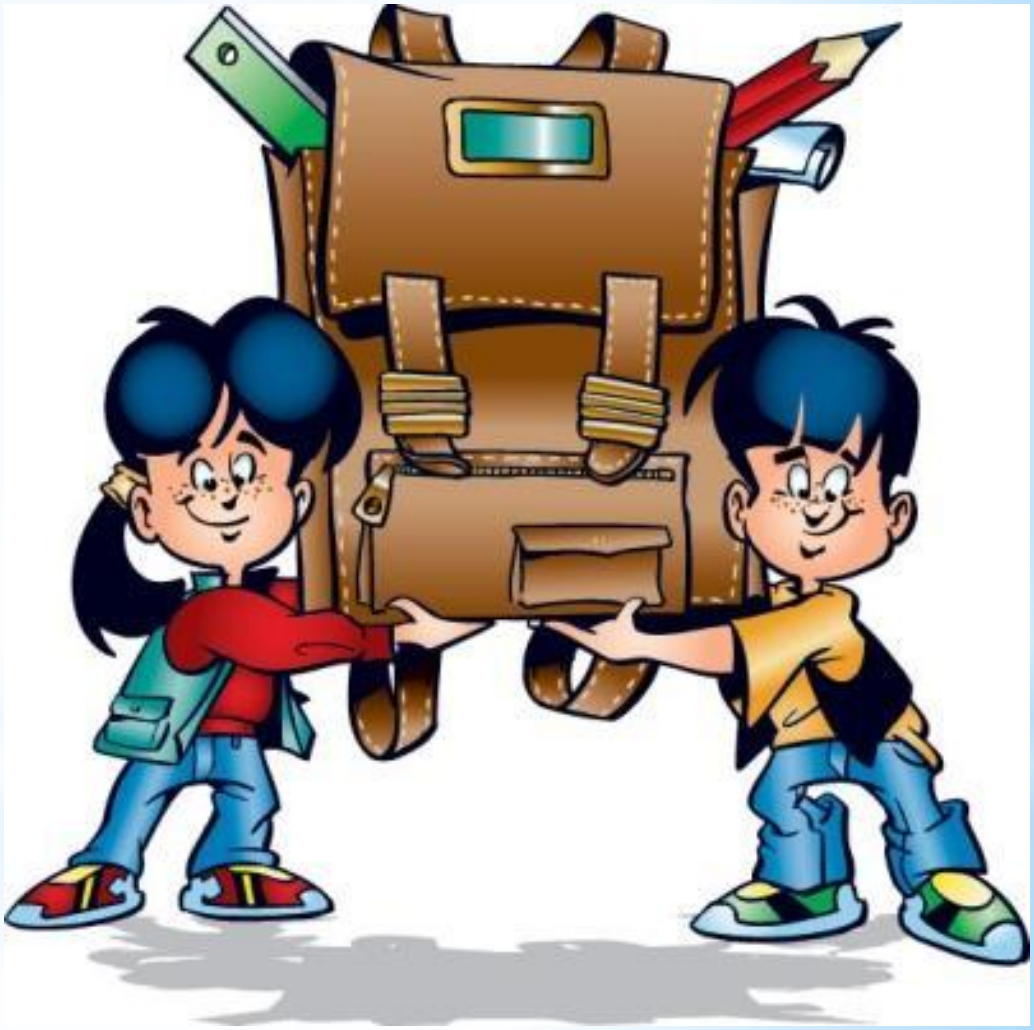

Творческое задание