Правило моментов

7 класс

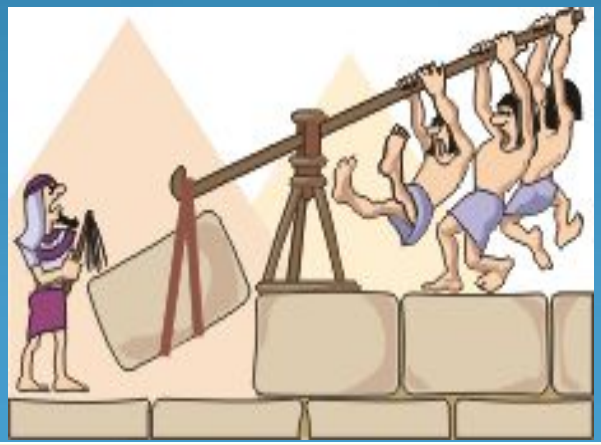

Фронтальный опрос

1. Какой простой механизм применялся в Египте при строительстве пирамид?
2. Что представляет собой рычаг?
3. Что называют плечом силы?
4. Какое действие оказывают на рычаг силы?
5. В чем состоит правило равновесия рычага?
6.

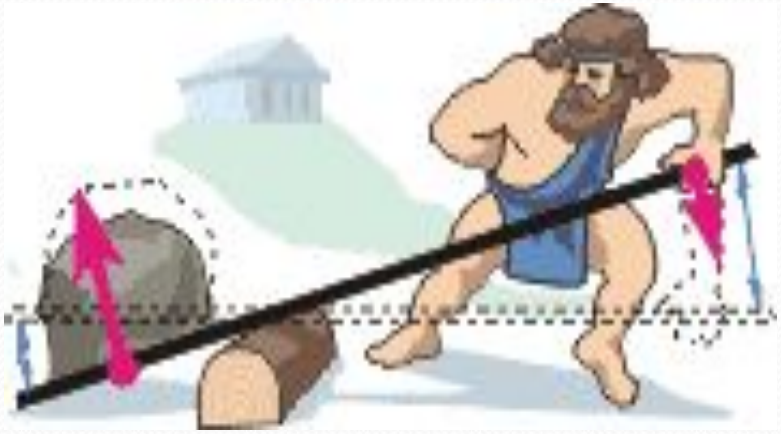

Кто установил правило равновесия рычага?

Вопрос!

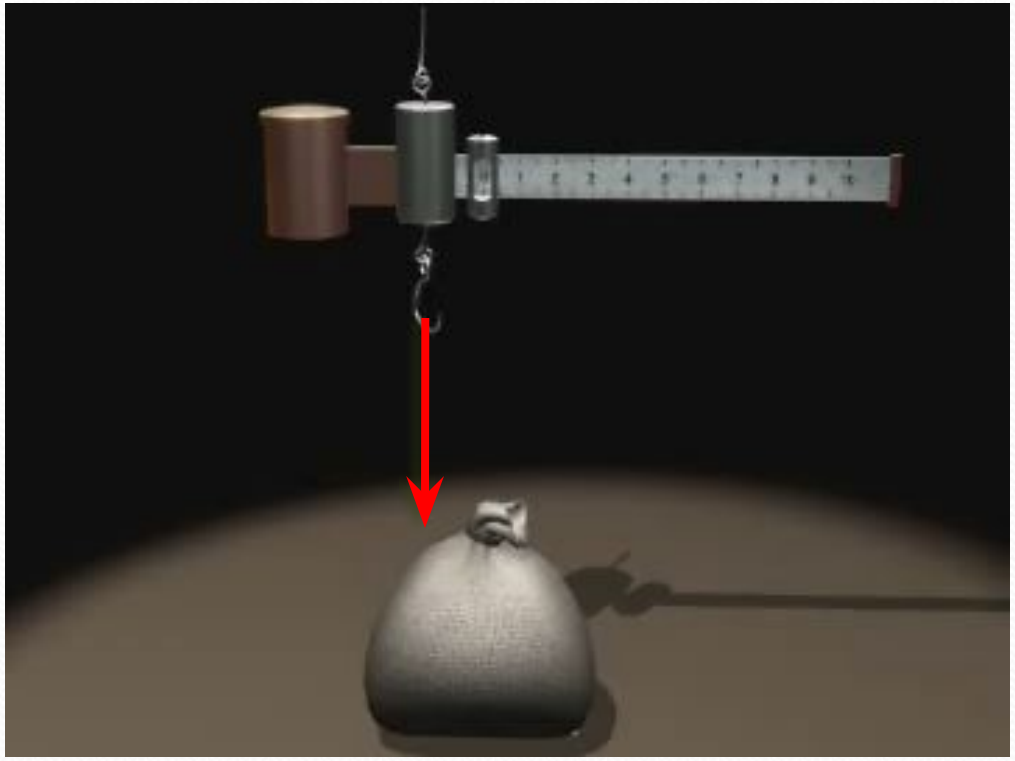

Когда рычаг будет находиться в равновесии и при каком условии?

Рычаг находится в равновесии тогда, когда силы, действующие на него, обратно пропорциональны плечам этих сил.

$$\frac{F_1}{F_2} = \frac{l_2}{l_1}$$

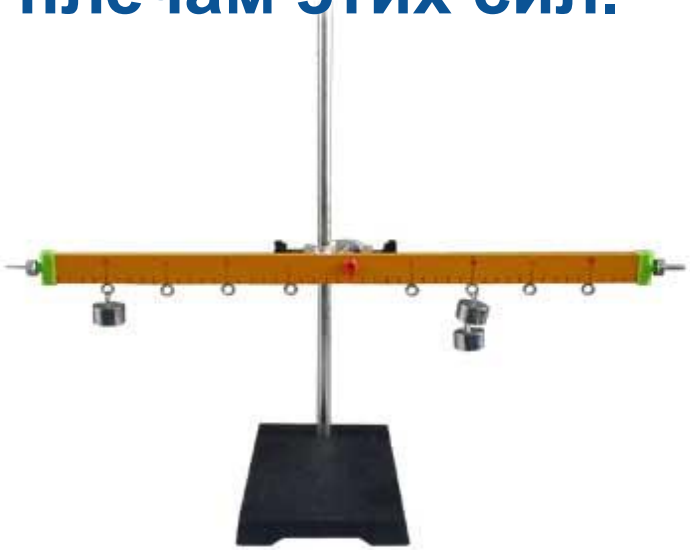

Рычаг-линейка применяется для выяснения условий равновесия рычага и проверки правила моментов сил. Может ли данный рычаг находиться в равновесии?

Что такое момент силы?

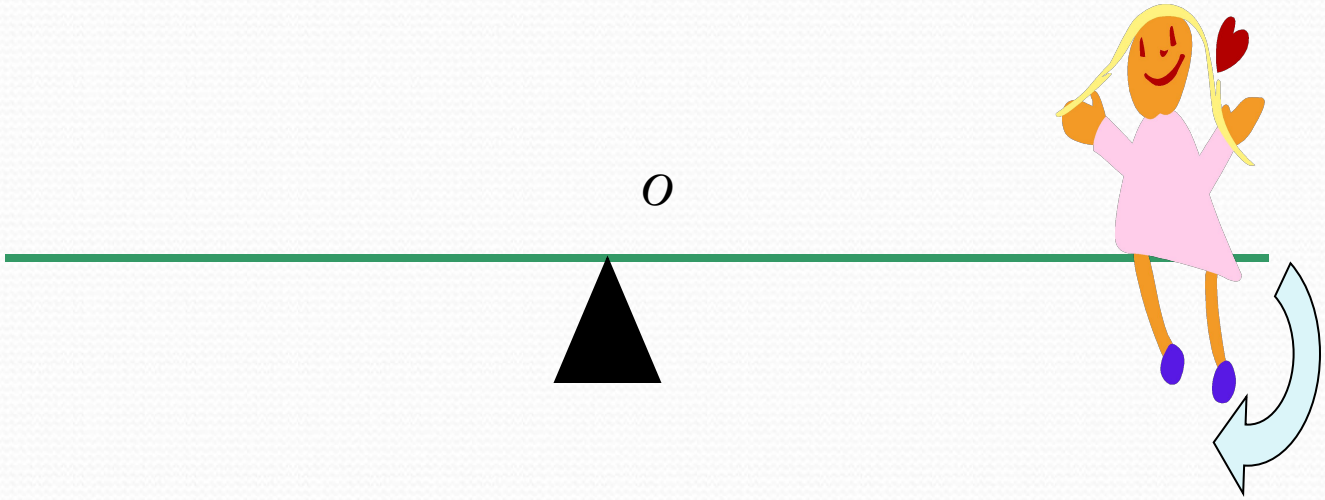

Качели. Это устройство вы знаете с детства. Что произойдет, если девочка сядет с краю?

Что такое момент силы?

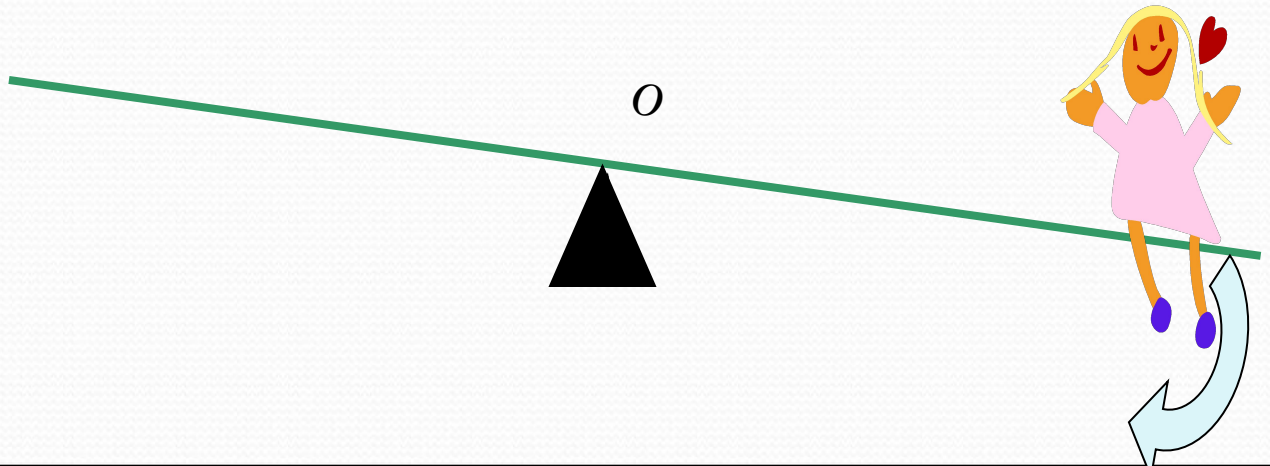

Что нужно сделать, чтобы качели пришли в равновесие?

Расчёт момента силы

Момент силы = сила * плечо силы

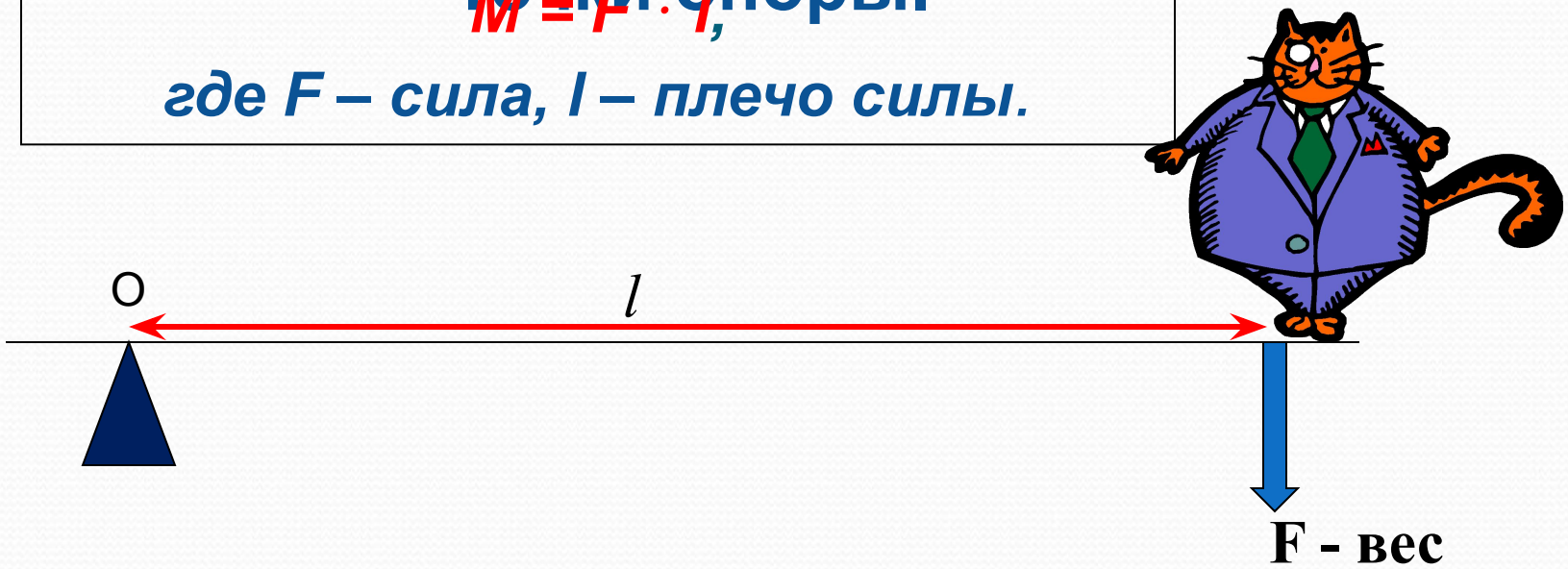

Плечо силы **– это кратчайшее расстояние от линии действия силы до точки опоры.**

$$M = F \cdot l,$$

где F – сила, l – плечо силы.

1 Н · м = 1Н · 1м

Типы моментов сил

Какое действие моменты силы оказывают на рычаг силы?

(Поворачивают его в двух направлениях: по часовой стрелке и против.)

Два типа моментов сил:

- **Момент силы по часовой стрелке**

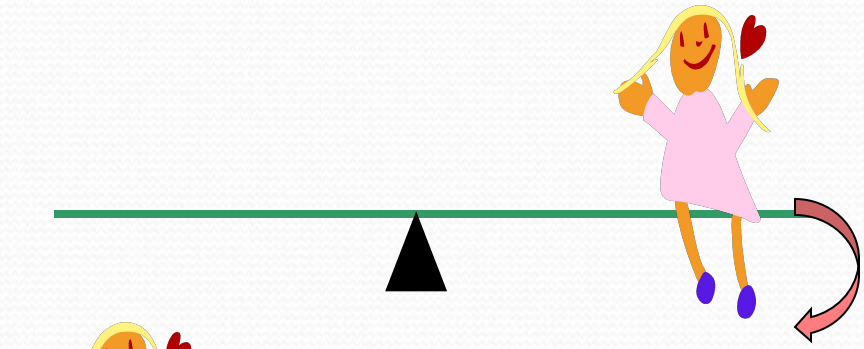

- **Момент силы против часовой стрелки**

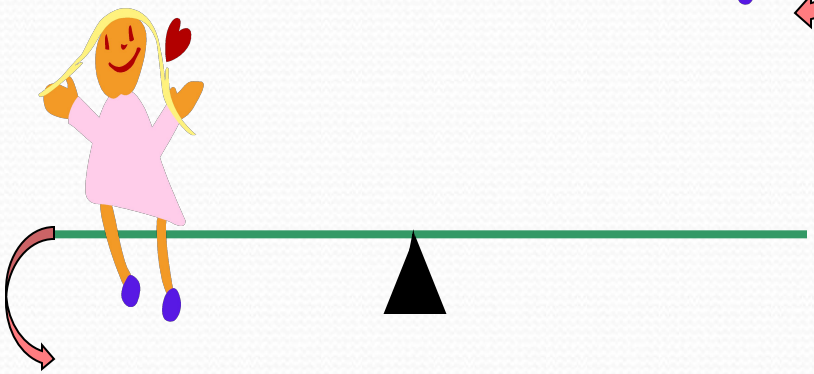

Типы моментов сил

Два типа моментов сил:

- **Момент силы по часовой стрелке**

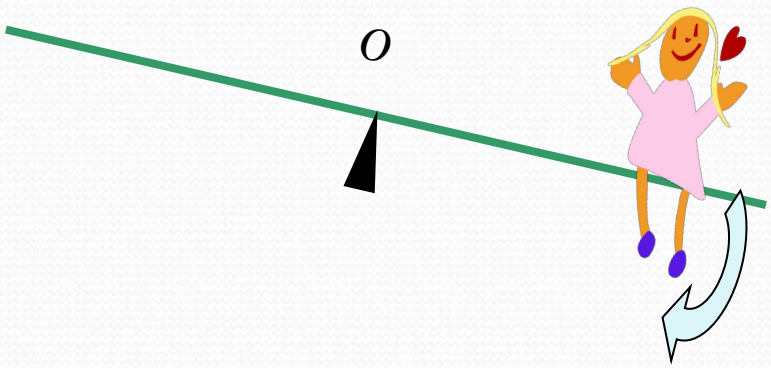

- **Момент силы против часовой стрелки**

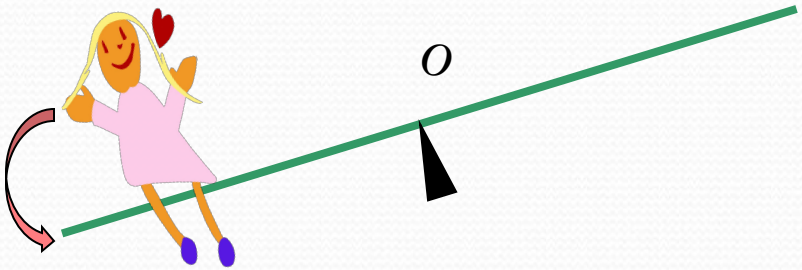

Правило моментов не выполняется.

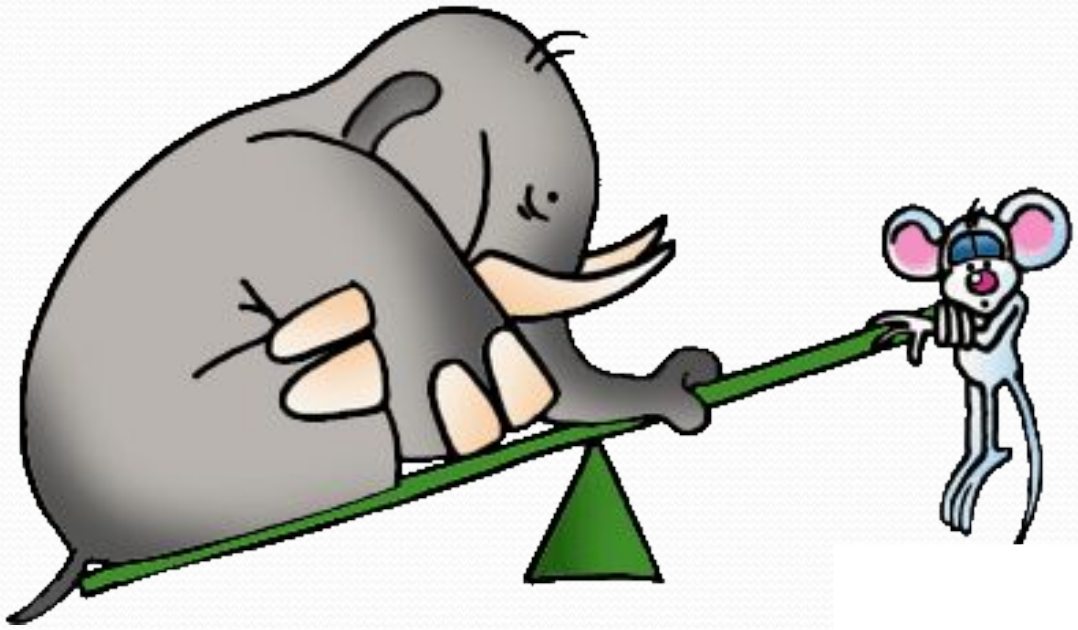

Почему?

Задача 1

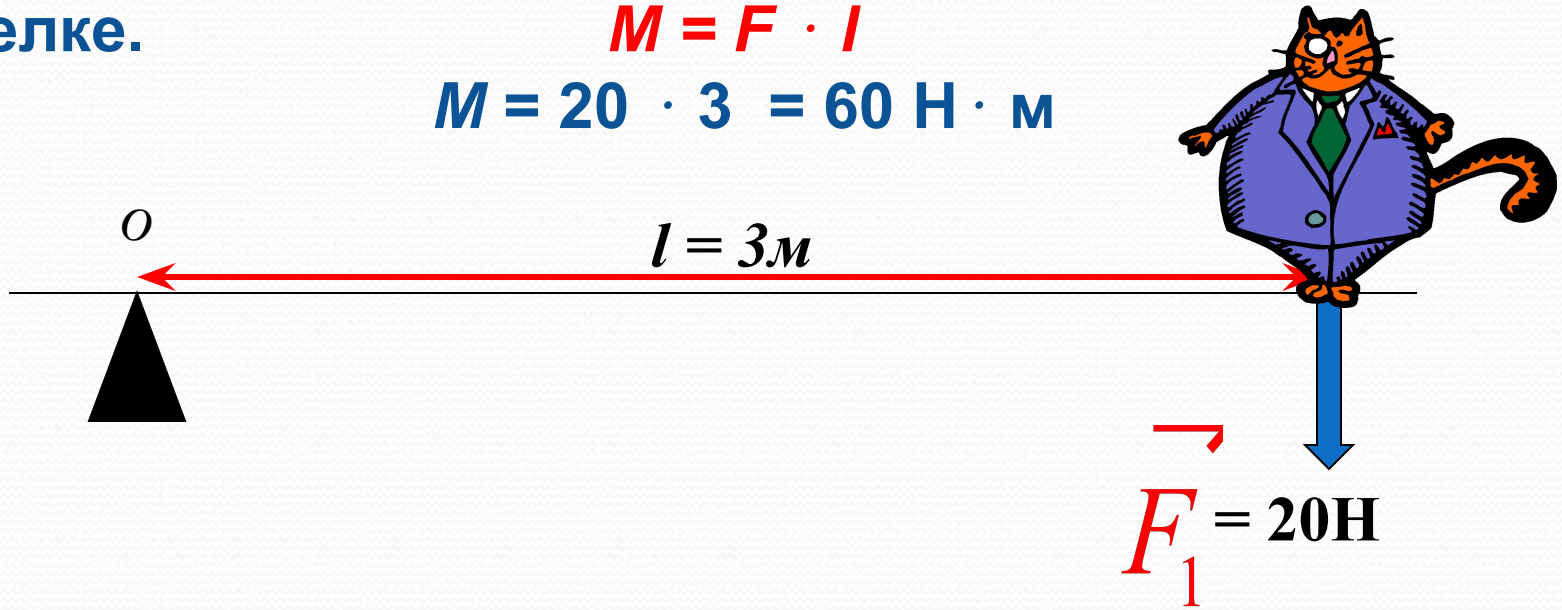

Кот весом в 20Н сидит справа на конце качелей, расстояние между котом и центром опоры равно 3 метра.

Чему равен момент силы, действующей на качели?

Решение:

В этом случае кот вызывает момент по часовой стрелке.

$$M = F \cdot l$$

$$M = 20 \cdot 3 = 60 \text{ Н} \cdot \text{м}$$

Задача 2

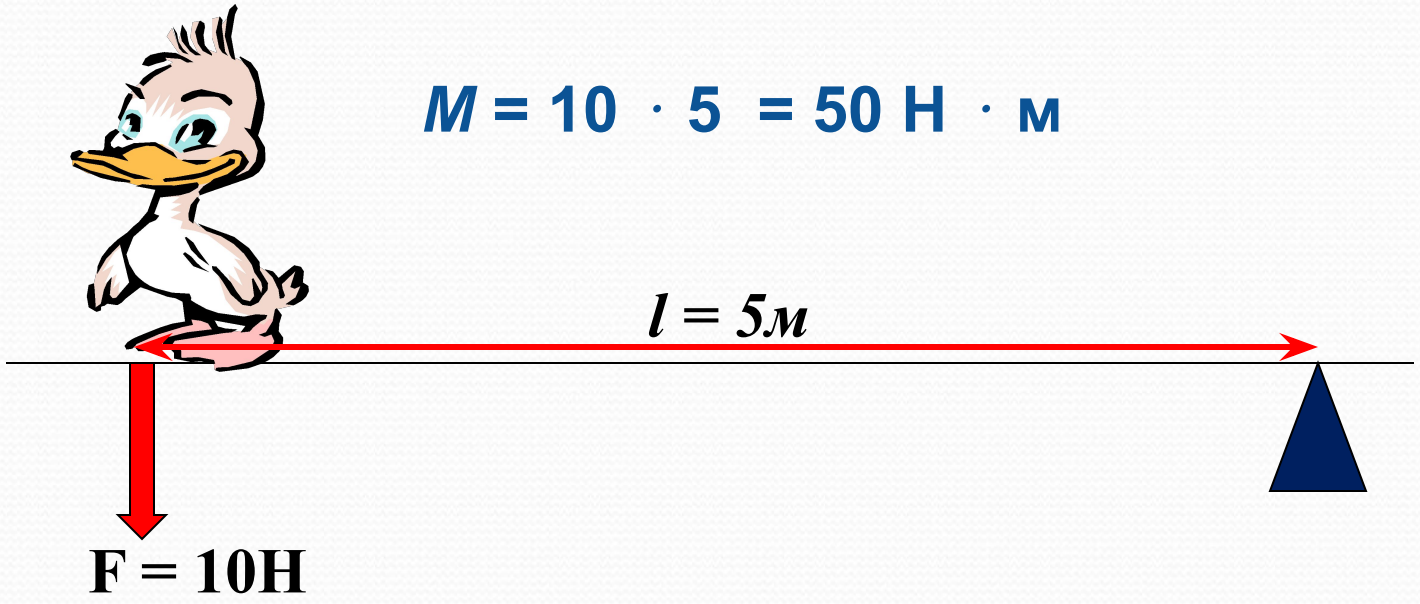

Утка стоит в одном конце качелей, на расстоянии 5м от центра опоры. Найдите момент силы, если вес утки равен 10Н.

Решение:

Вес утки вызывает момент против часовой стрелки.

$$M = F \cdot l$$

$$M = 10 \cdot 5 = 50 \text{ Н} \cdot \text{м}$$

Вопросы:

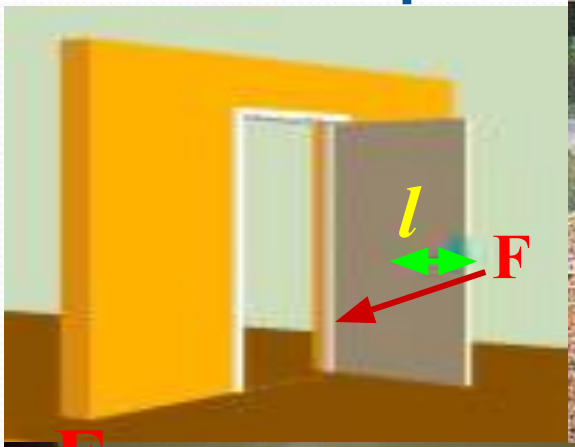

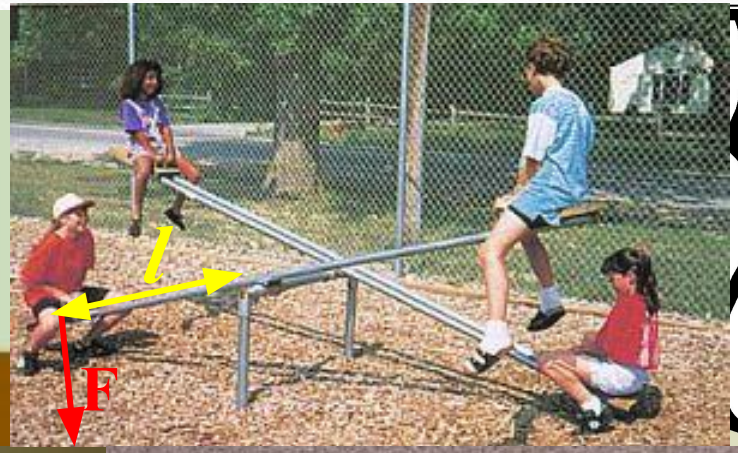

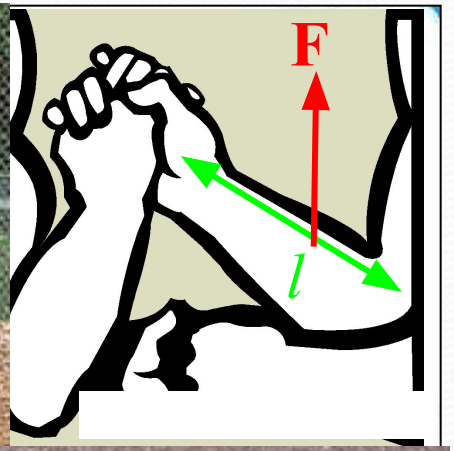

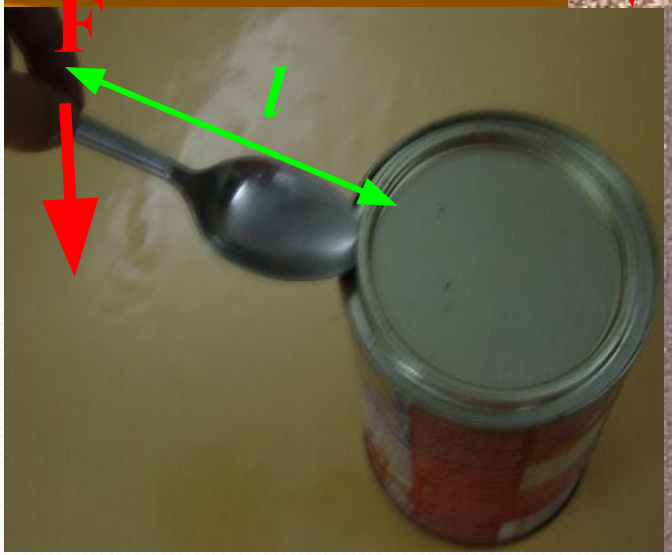

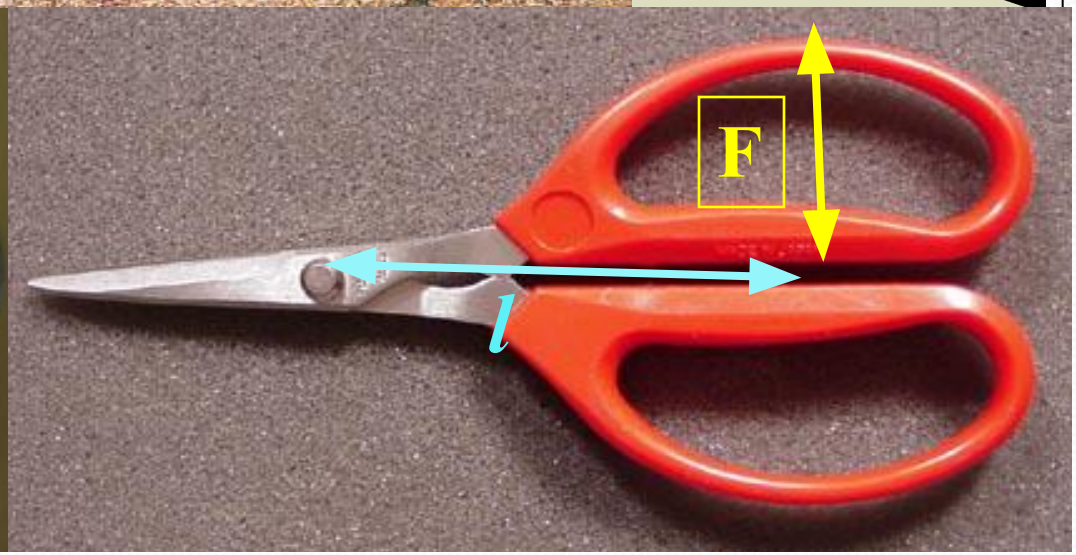

– Как направлена сила, действующая на рычаг?
– Где находится точка опоры?
– Какое расстояние является плечом силы?

Вопрос

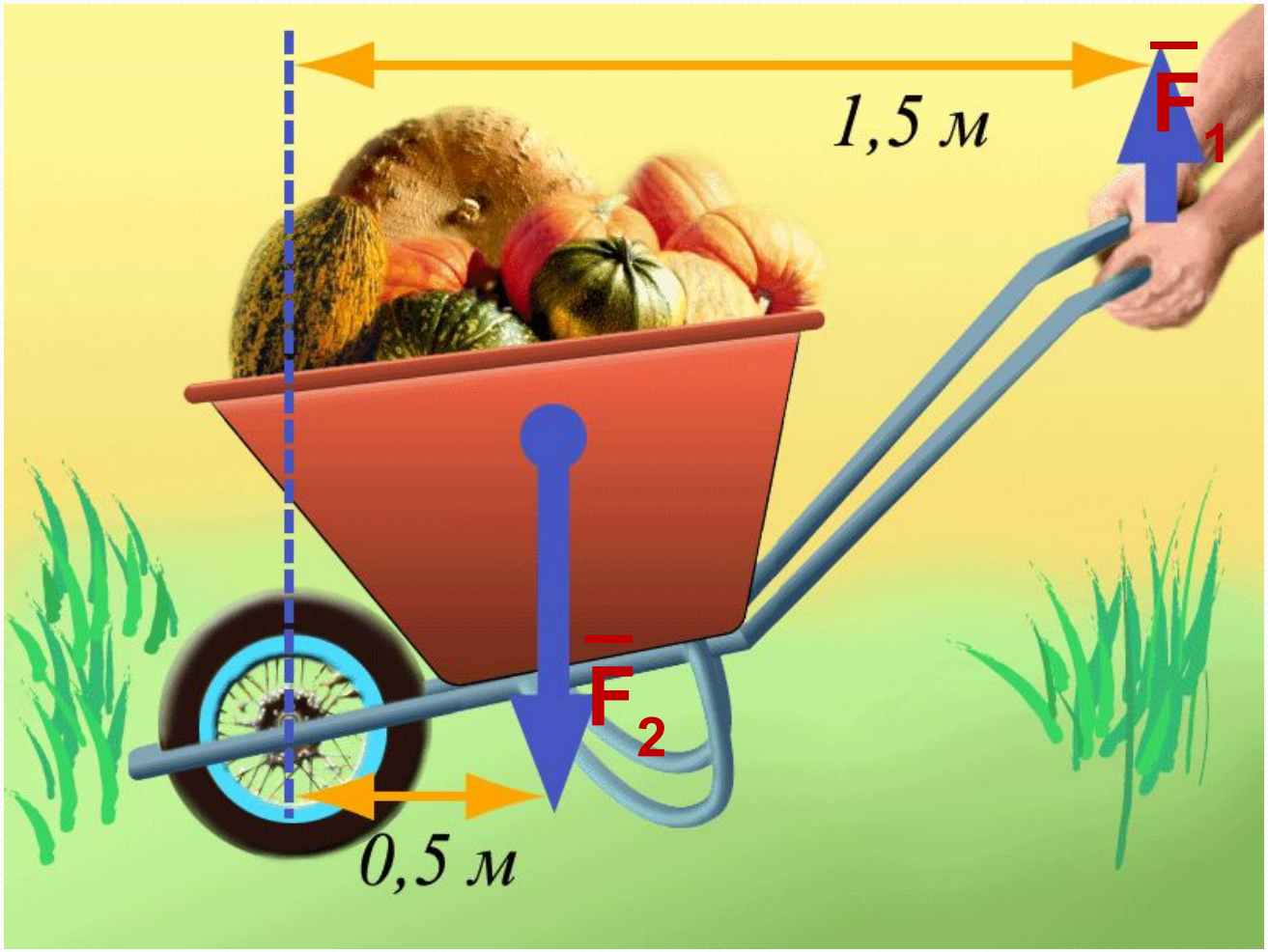

Сравните действующие силы. Плечо какой силы больше и почему?

Правило моментов

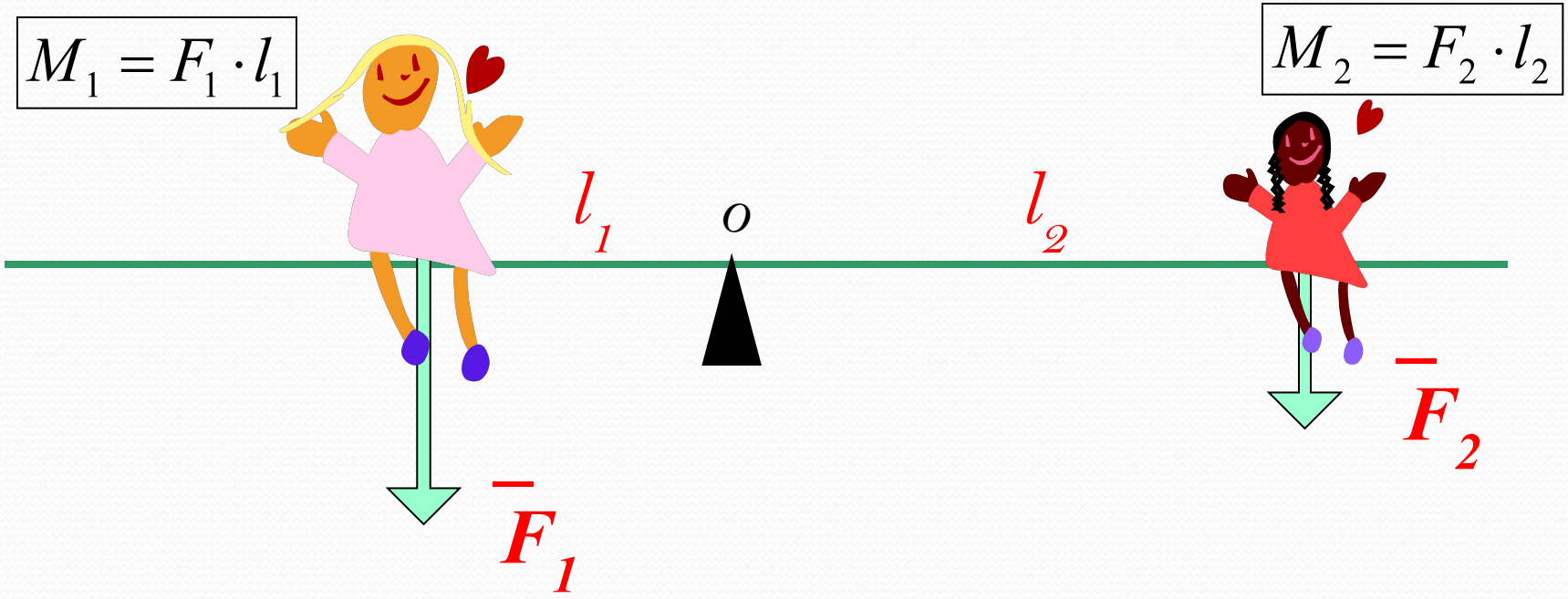

Рычаг находится в равновесии под действием двух сил, если момент силы, вращающий его по часовой стрелке, равен моменту силы, вращающей его против часовой стрелки.

$$M_1 = M_2 \qquad F_1 \cdot l_1 = F_2 \cdot l_2$$

Вопрос

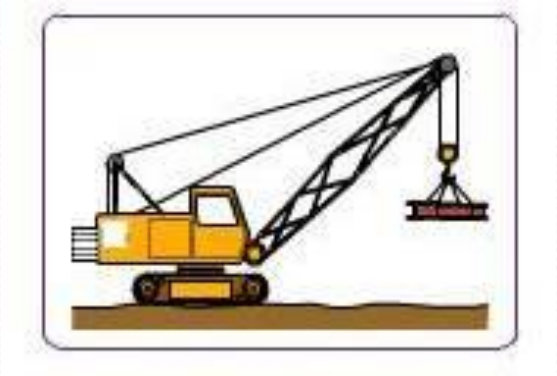

Выполняется ли здесь правило моментов? Обоснуйте свой ответ.

1.

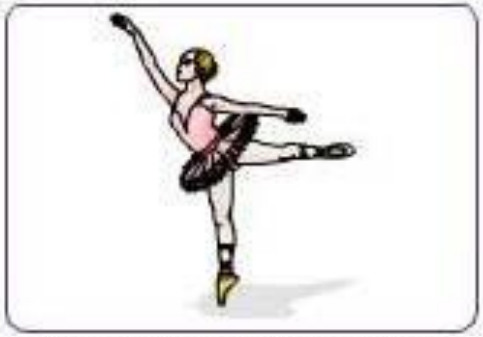

2.

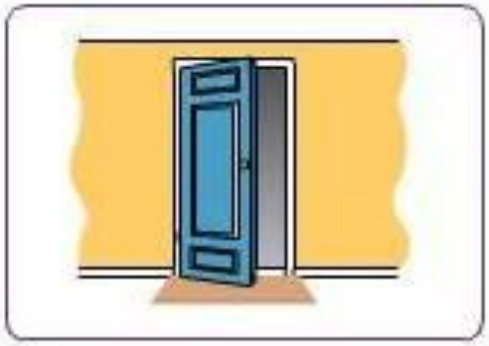

3.

Правило моментов

Выполняется ли здесь правило моментов?

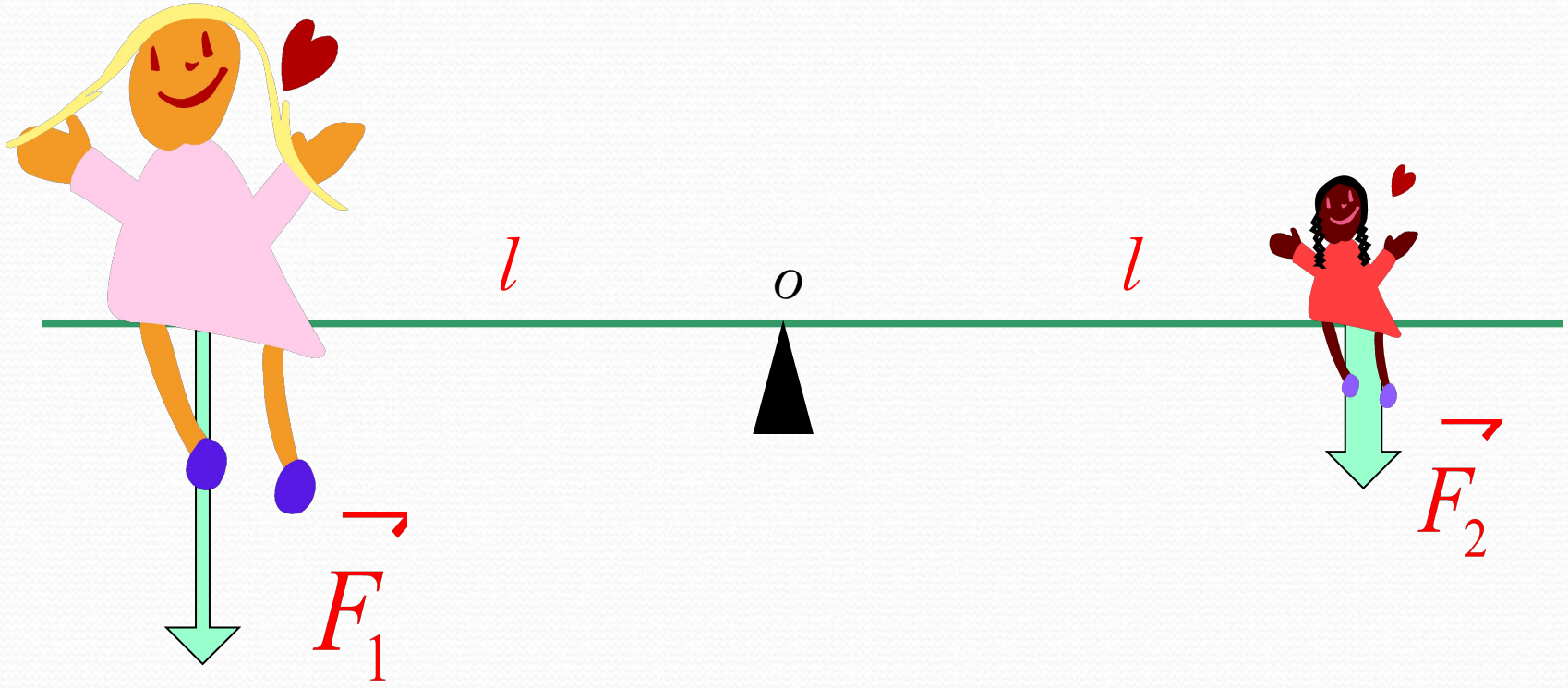

Правило моментов не выполняется. Почему?

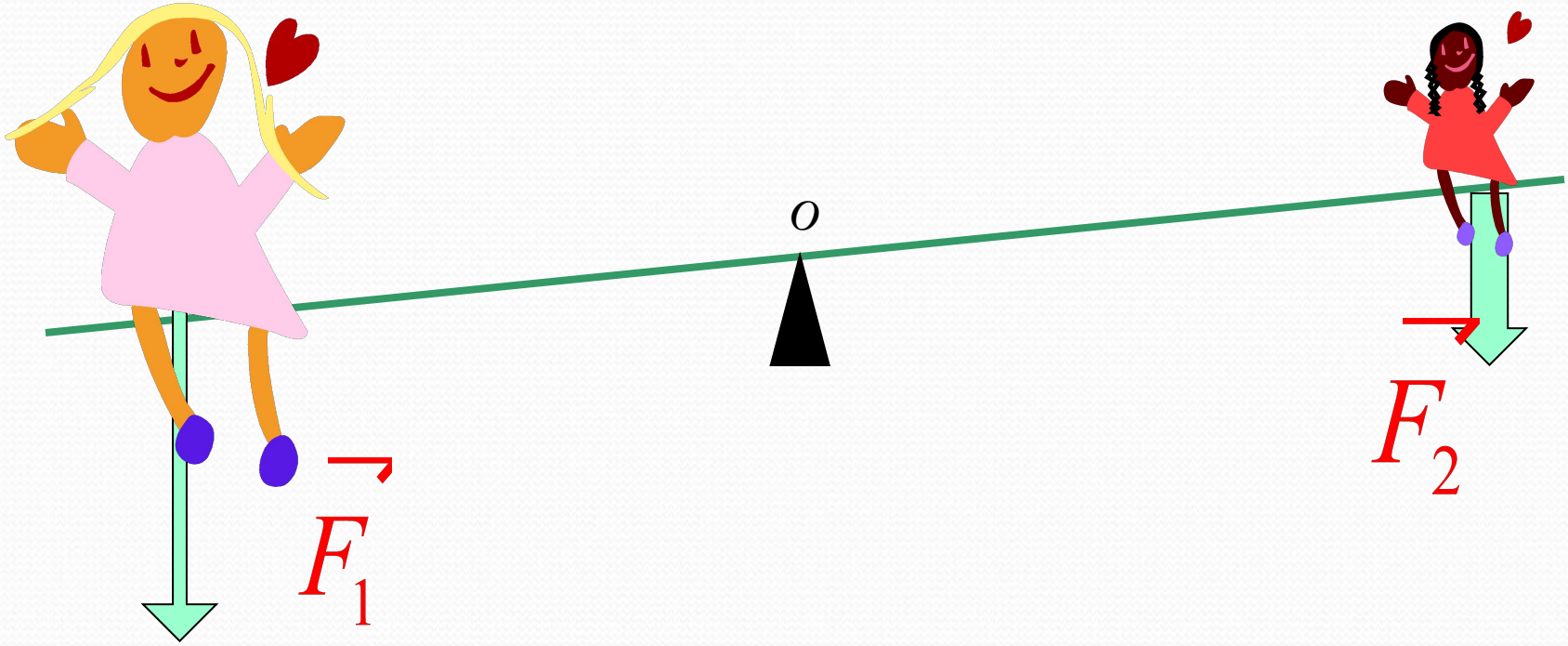

Задача 3

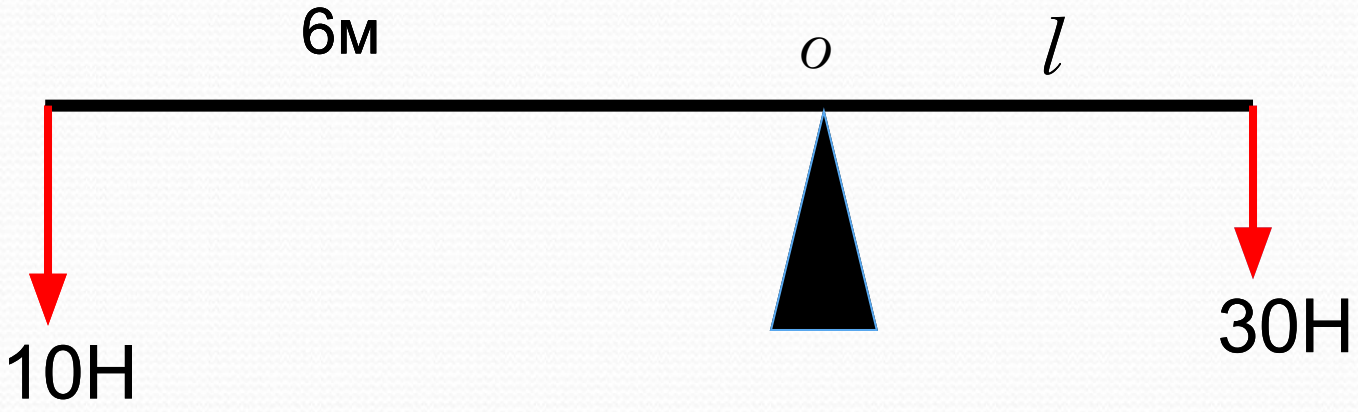

Используя данные рисунка, найдите значение l.

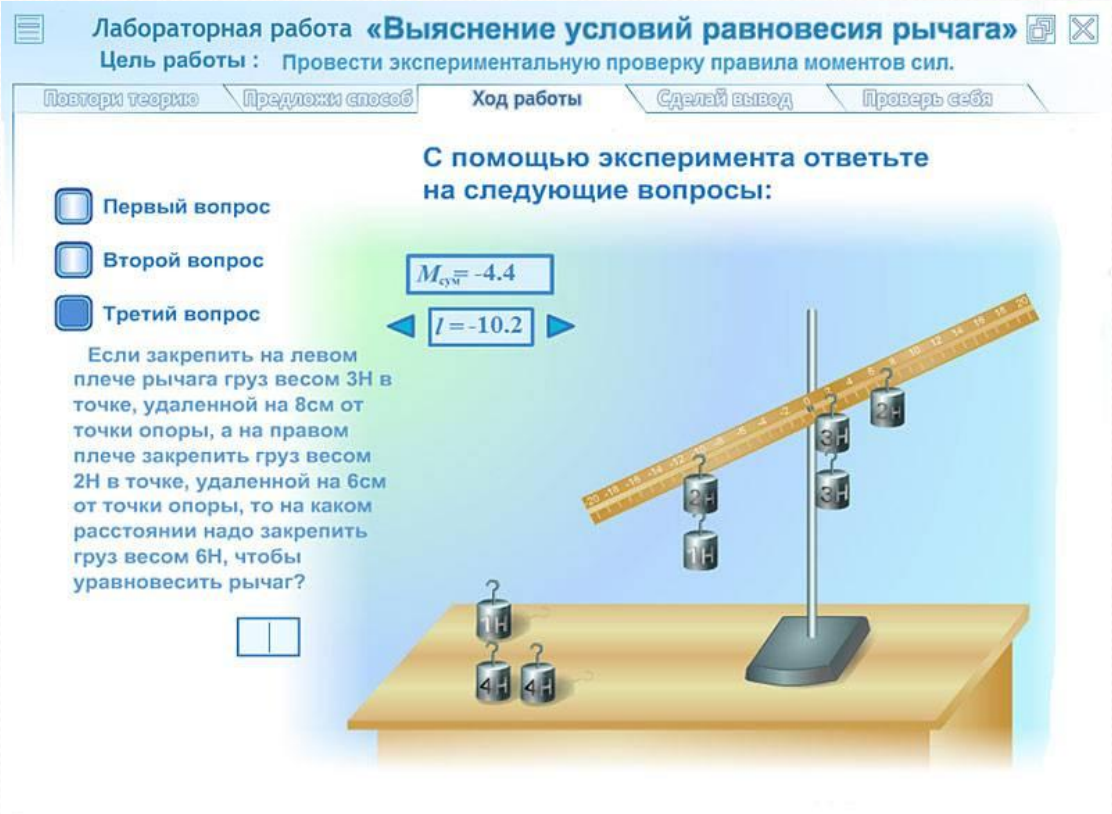

Подведение итогов урока и краткое знакомство с темой следующего урока путём привлечения компьютерной модели (CD , Виртуальные лабораторные работы 7-9 класс).

Д/З : § 57, задание 24 (Перышкин А. В., Гутник Е.М. «Физика. 7 класс»).

Спасибо за работу

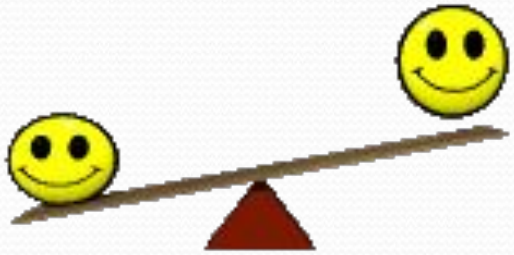