Ниталиева Екатерина Каббасовна

Учитель физики и математики

МОУ сош с. Кирово

Краснокутского района

Саратовской области

Давление в жидкости и газе

Причины собенности, расчет значения

Проверим наши знания:

- Сформулируйте закон Паскаля
- Чем объясняется передача давления жидкостями и газами во все точки без изменения?
- Если выстрелить из малокалиберной винтовки в варёное яйцо, то в нём образуется отверстие, а если в сырое, то оно разлетится на части? Почему?

Рассмотрим опыт с трубкой, дно которой затянуто резиновой плёнкой

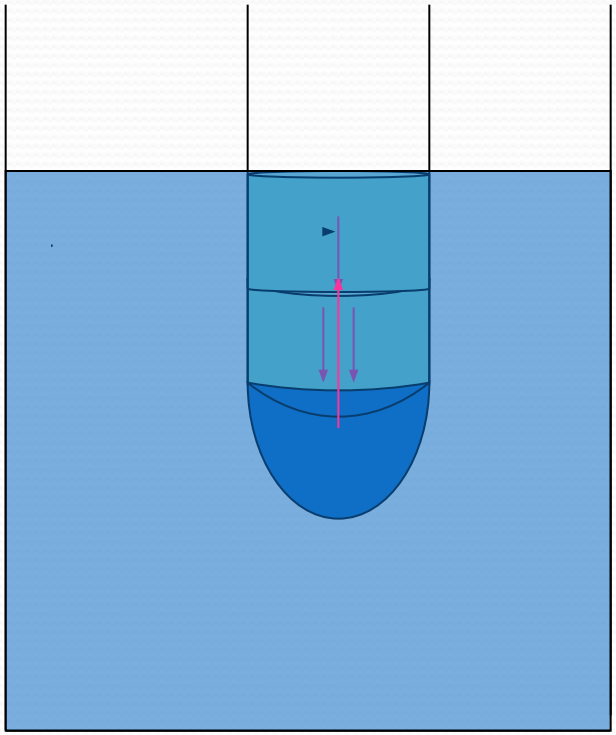

Нальём в такую трубку воду. Под действием веса жидкости дно прогнётся. Давление, производимое верхними слоями жидкости передаётся на нижние благодаря действию закона Паскаля

Если трубку погрузить в сосуд с водой так, чтобы уровни жидкости в трубке и в сосуде сравнялись, резиновое дно придёт в первоначальное состояние. Давление, оказываемое водой в сосуде снизу вверх сравняется с давлением воды на резиновое дно трубки.

Какие выводы можно сделать из опытов?

- Внутри жидкости существует давление и на одном уровне оно одинаково по всем направлениям.
- С глубиной давление увеличивается.
- Важно! Жидкость давит не только вниз и в стороны, но и снизу вверх.

Как вы думаете, оказывают ли газы весовое давление подобно жидкостям?

- Из географии вы знаете о существовании атмосферного давления.
- Величина нормального атмосферного давления около ста тысяч паскаль.

ПОДСКАЗКА

ГИДРОСТАТИЧЕСКИЙ ПАРАДОКС

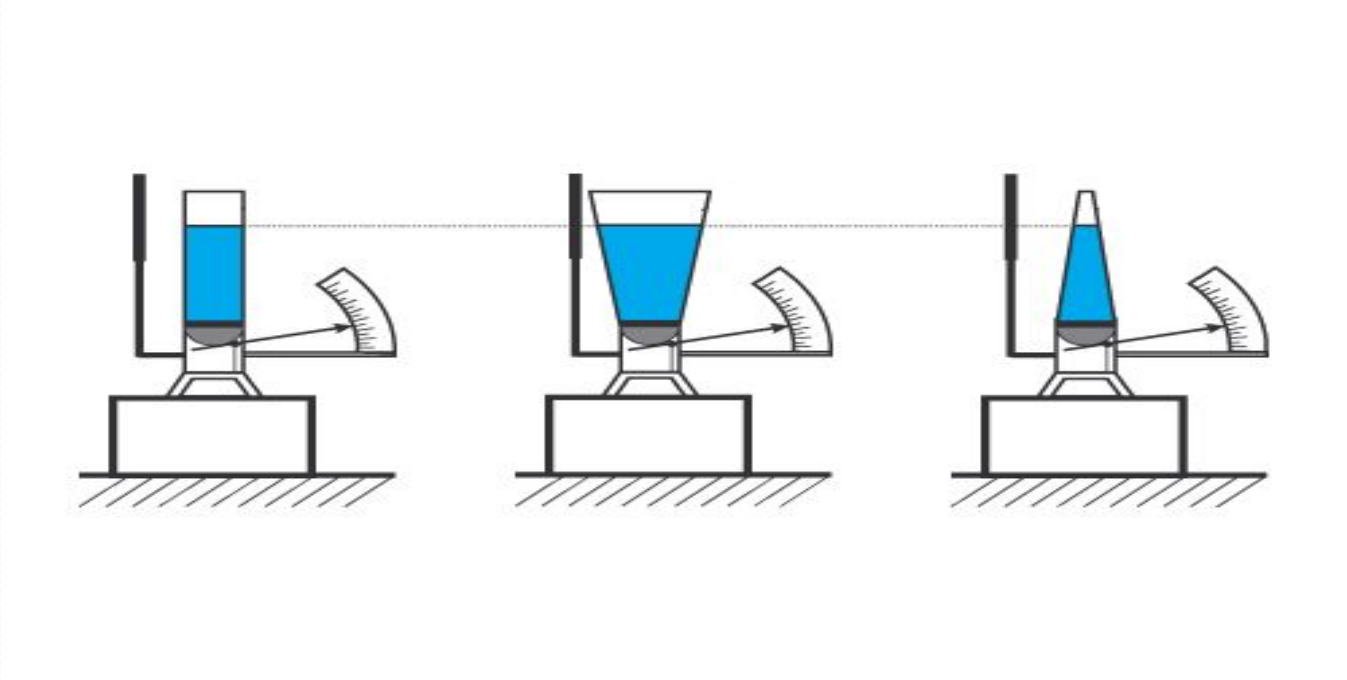

- Количество воды в сосудах различно, а давление, оказываемое на дно одинаково. Почему?

Бочка Паскаля

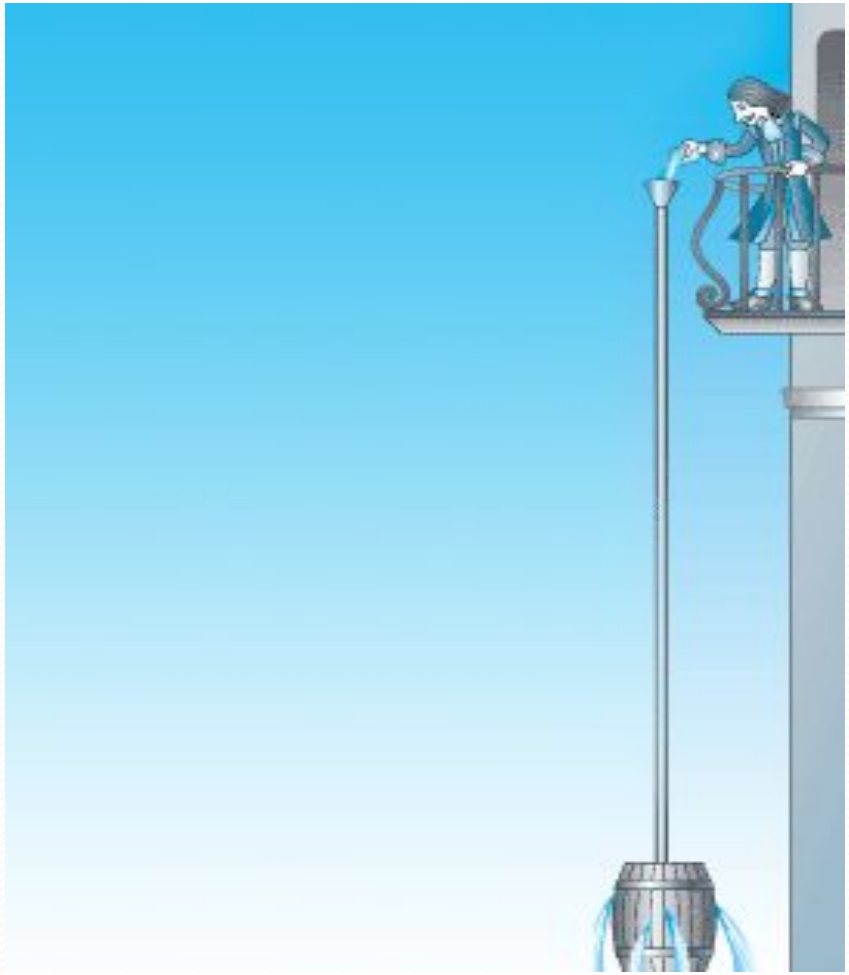

- Паскаль в закрытую бочку, наполненную водой, вставил узкую трубку. Поднявшись на балкон второго этажа, он вылил в эту трубку кружку воды. Давление в бочке увеличилось настолько, что её крепления не выдержали и она треснула. Почему?

РЕШИТЬ ПОСТАВЛЕННЫЕ ПРОБЛЕМЫ ПОМОЖЕТ УМЕНИЕ РАССЧИТЫВАТЬ ГИДРОСТАТИЧЕСКОЕ ДАВЛЕНИЕ

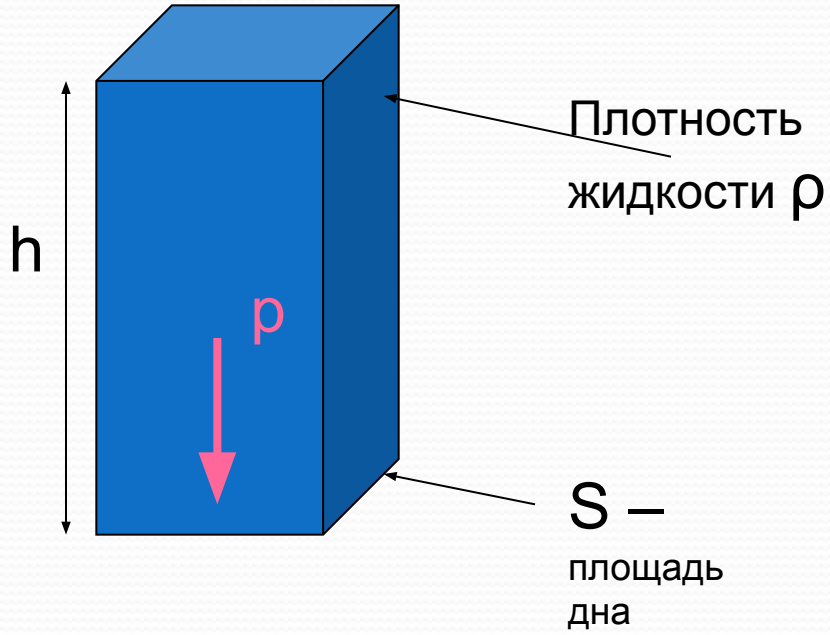

- h- высота столба жидкости над уровнем, для которого определяем давление

$p=F:S$

$F=P=mg$

$m=\rho V$

$V=Sh$

$F=\rho Shg$

$p=\rho Shg:S$

$p=\rho hg$

Формула гидростатического давления

$$p=g\rho h$$

Оказывается!!!:

- Гидростатическое давление не зависит от веса жидкости над данной точкой внутри неё.
- Давление определяется высотой столба жидкости над этой точкой, поэтому такое большое давление создано в бочке Паскаля малой массой воды.

Как зависит давление в жидкости от её плотности?

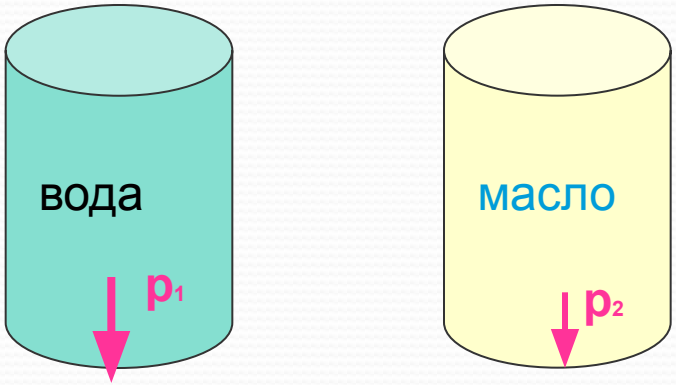

- В каком сосуде давление жидкости на дно больше? Почему?

$$p_1 > p_2$$

Домашнее задание:

§ § 38, 39 Упр. 15, № 2

Использованные ресурсы:

1. Перышкин А.В. Учебник физики для 7-го класса. Дрофа Москва- 2008.

2. Шевцов В.А. Физика 7класс. Поурочные планы по учебнику А. В. Перышкина Издательство «Учитель», 2005.

3. Диск Физика, 7-11 классы. Библиотека наглядных пособий 1С: Школа.