Дисперсия и интерференция света

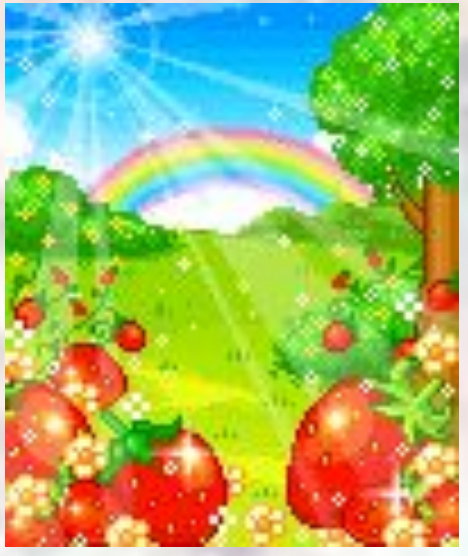

И. Ньютон

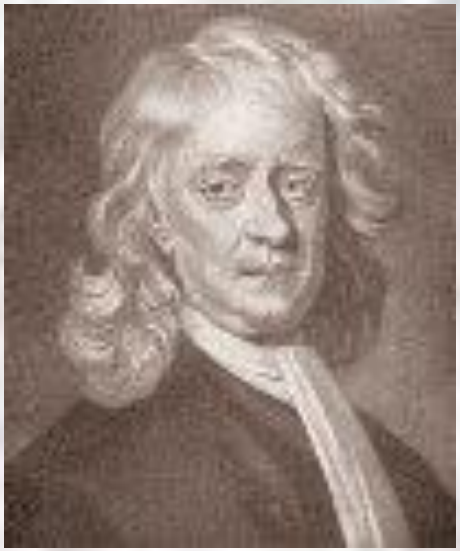

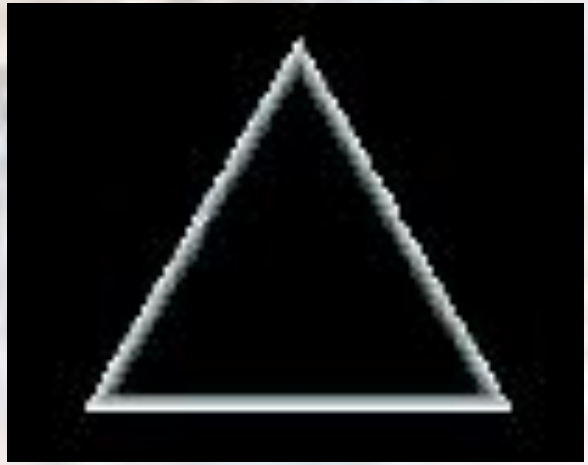

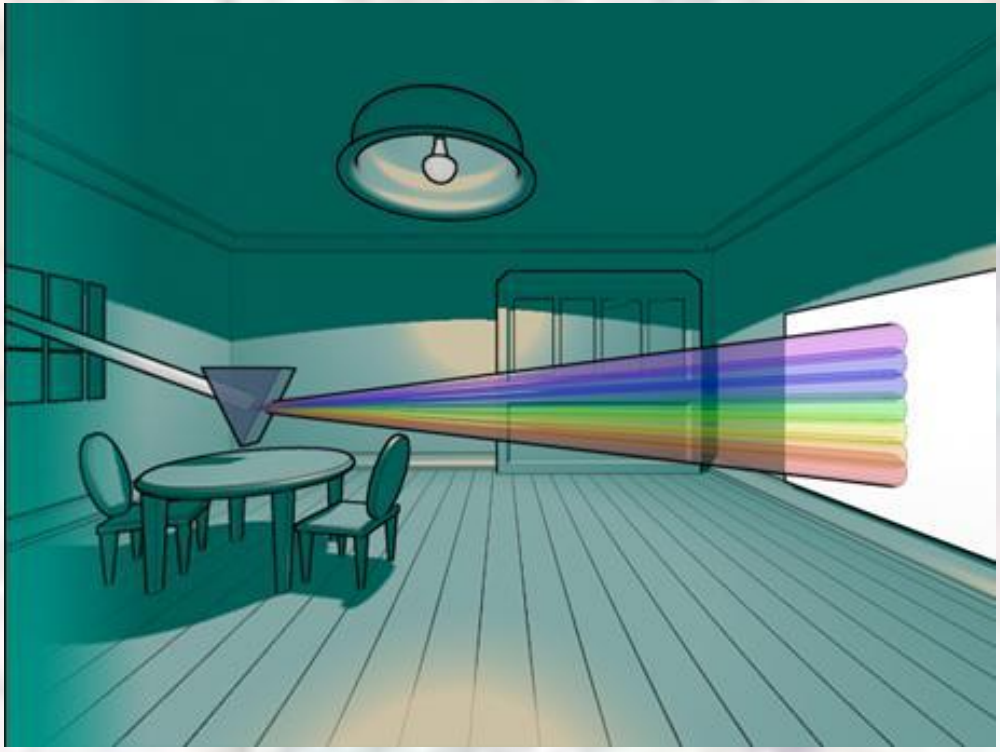

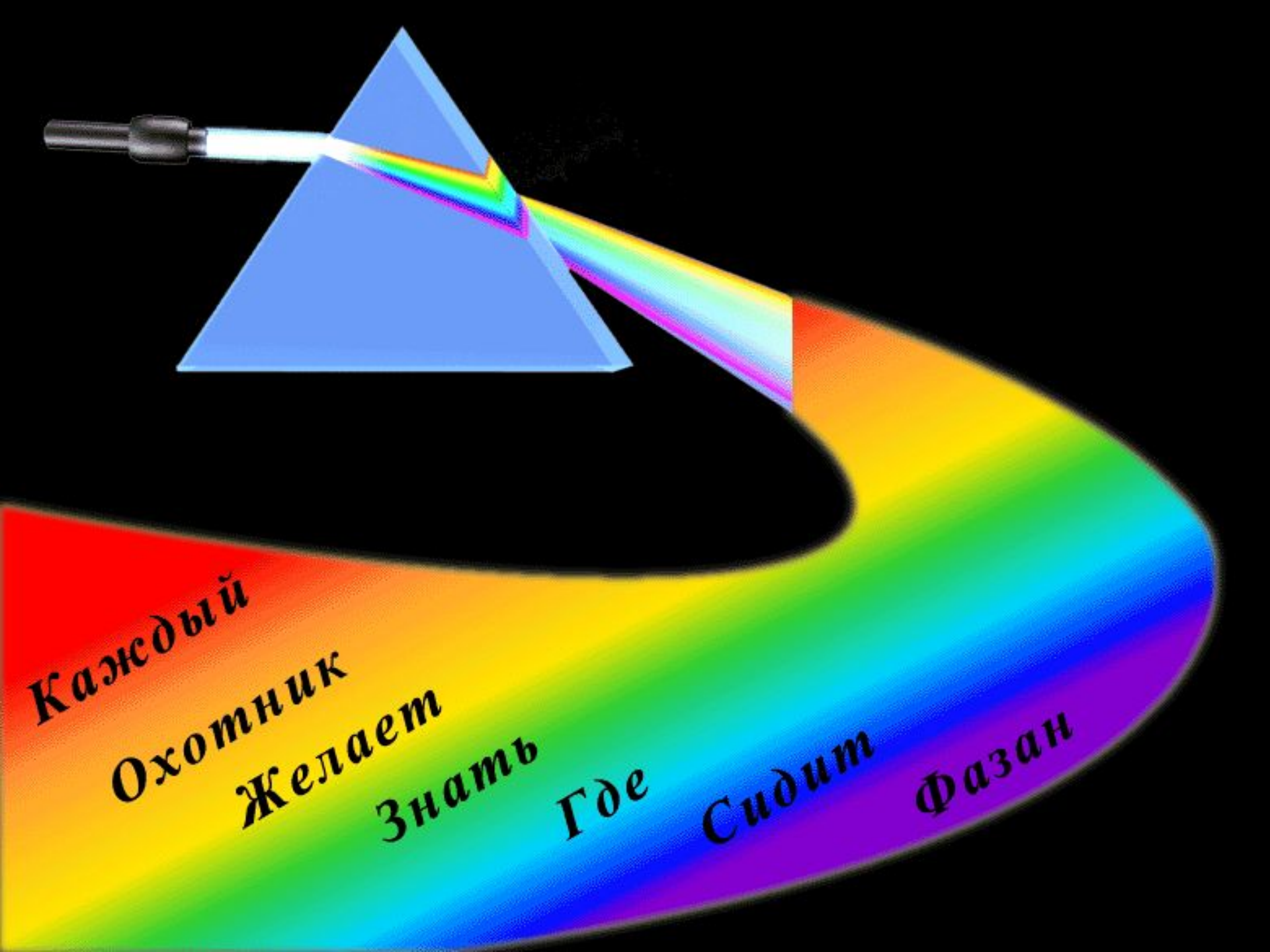
Каждый
Охотник
Желает
Знать
Где
Сидит
Фазан

Дисперсия-

зависимость показателя преломления света от частоты колебаний

(длины волны)

Белый свет состоит из семи цветов

Вакуум $c=3\cdot10^{8}$ м\с

$n= c\backslash V$

$V_{ф} < V_{кр} \Rightarrow n_{ф} > n_{кр}$

В одном и том же веществе скорости света для различных частот различны

Пучок света	Бумага	Видимый свет	Причина
Белый	*Красная*	*Красный*	*Красный отражается остальные поглощаются*
Белый	*Белая*	*Белый*	*Отражаются все падающие лучи*

Когерентные волны-

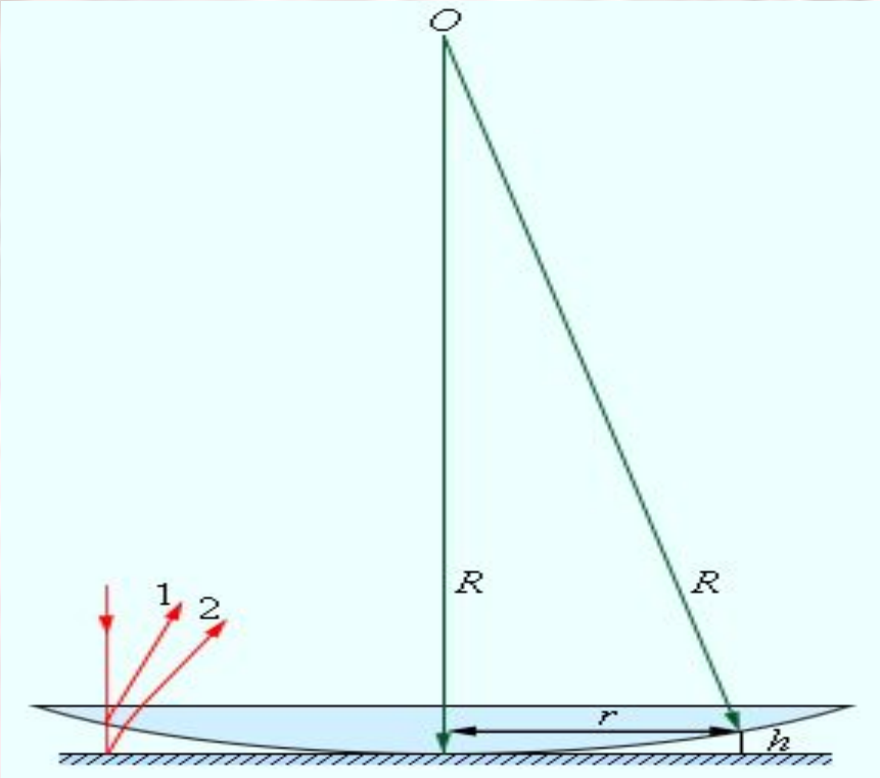

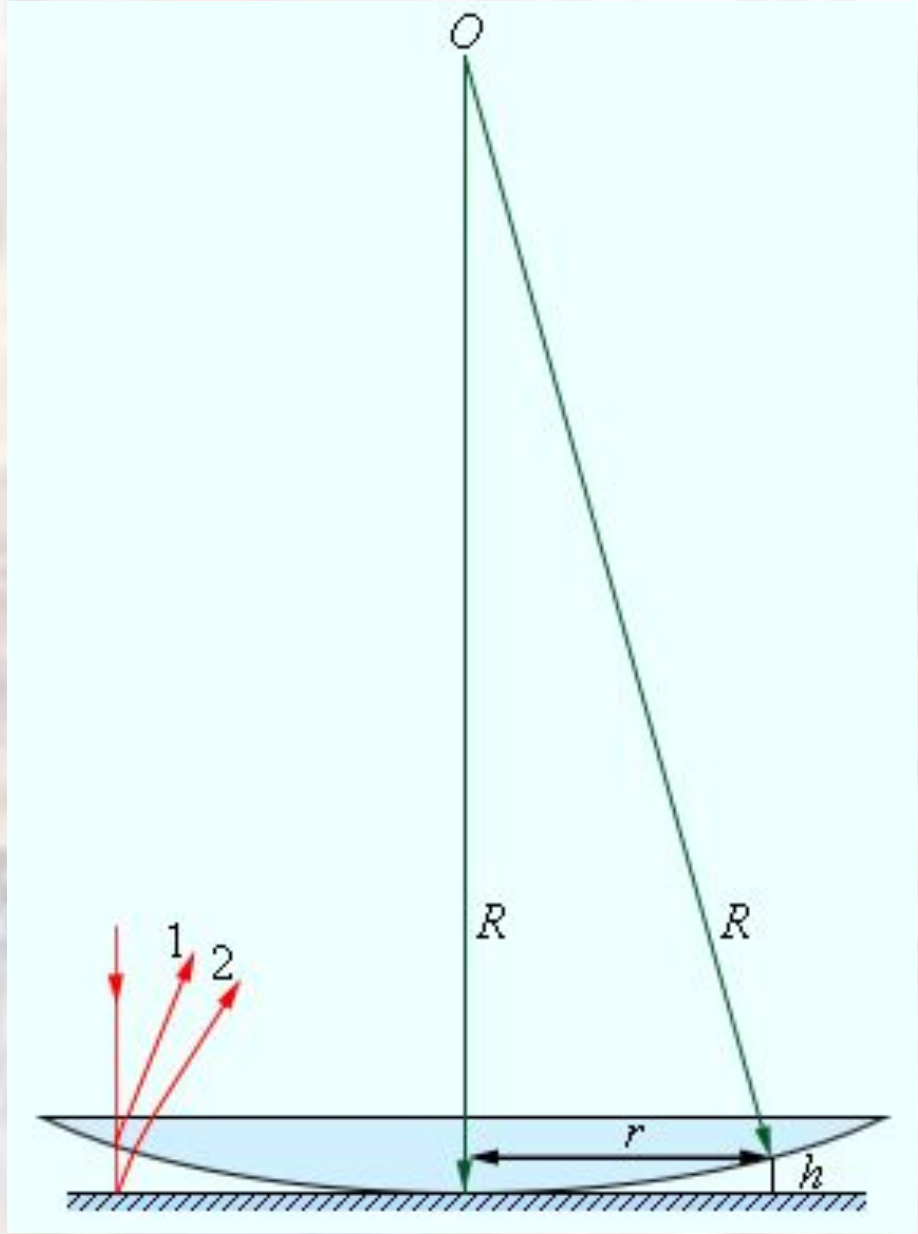

волны одинаковой частоты и постоянной разности фаз

O
R
R
1
2
r
h

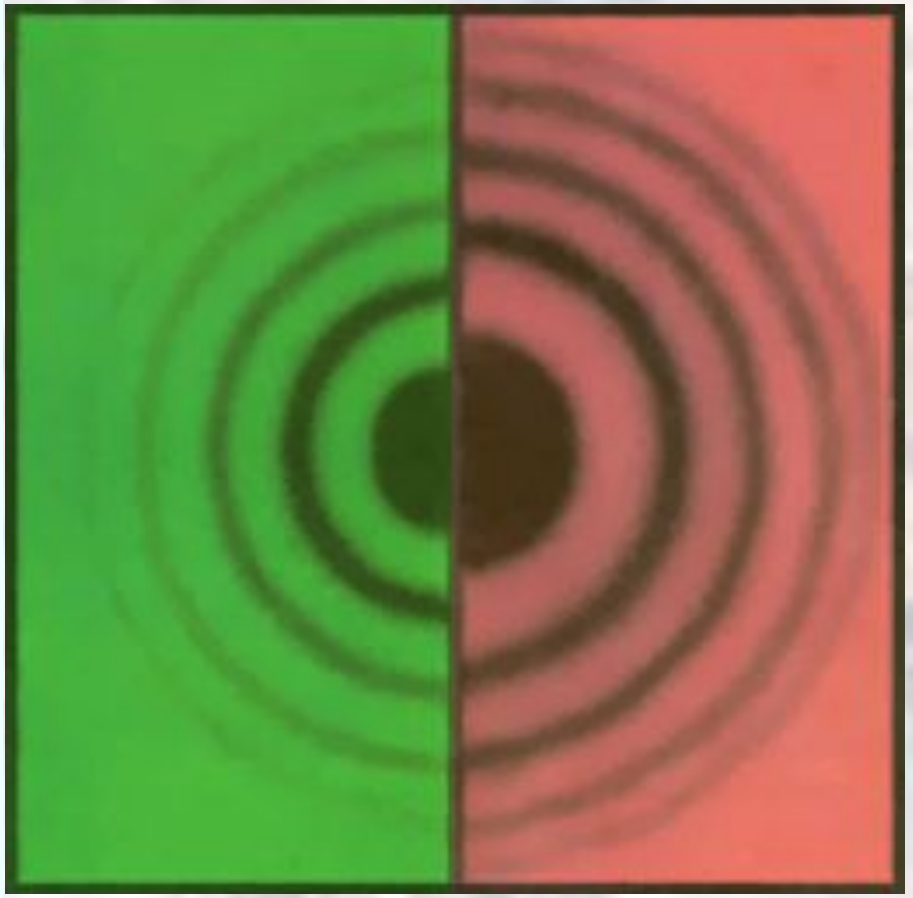

Интерференция света

сложение двух или более когерентных волн, вследствие которого наблюдается усиление или ослабление результирующих световых волн в различных точках пространства.

Условие максимума

Δl - оптическая разность хода

ΔS - геометрическая разность

$$\Delta l = k\lambda$$

$$\Delta l = 2k \cdot \lambda\backslash 2$$

k= 0,1,2,3…

На оптической разности хода укладывается целое число длин волн (чётное число полуволн)

Условие минимума

$$\Delta l = \lambda\backslash 2 \cdot (2k+1)$$

На оптической разности хода укладывается нечётное число полуволн

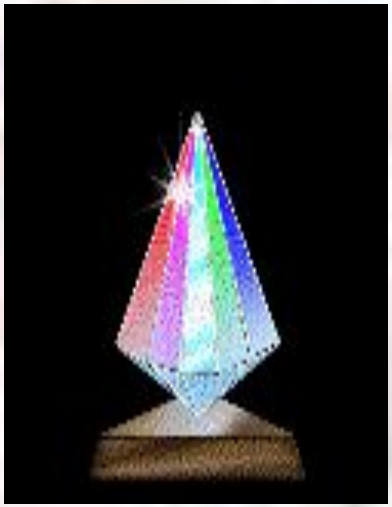

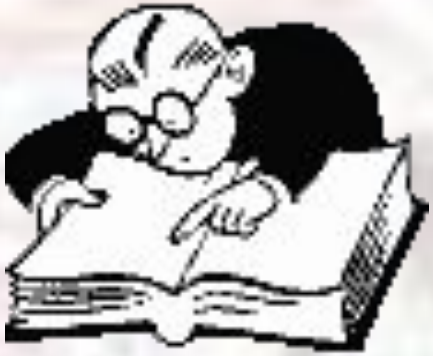

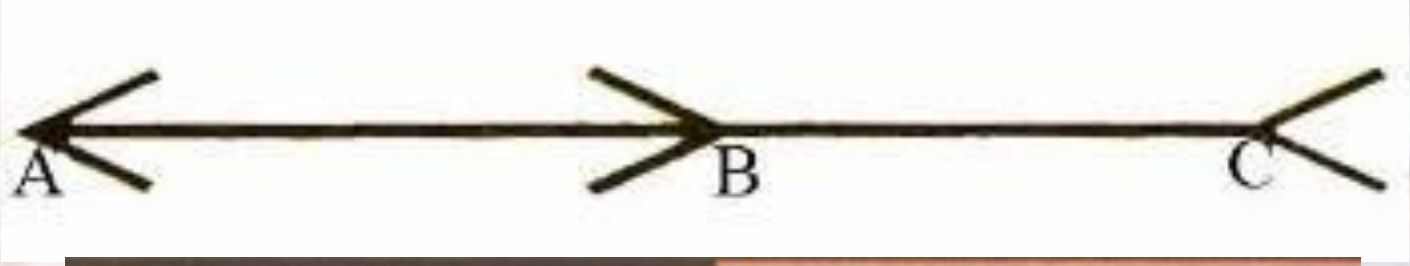

В волне интерферируют когерентные волны с частотой $5 \cdot 10^{14}$ Гц. Усилится или ослабится свет в точке , если геометрическая разность хода 1,8мкм. Показатель преломления воды 1,33.

A
B
C

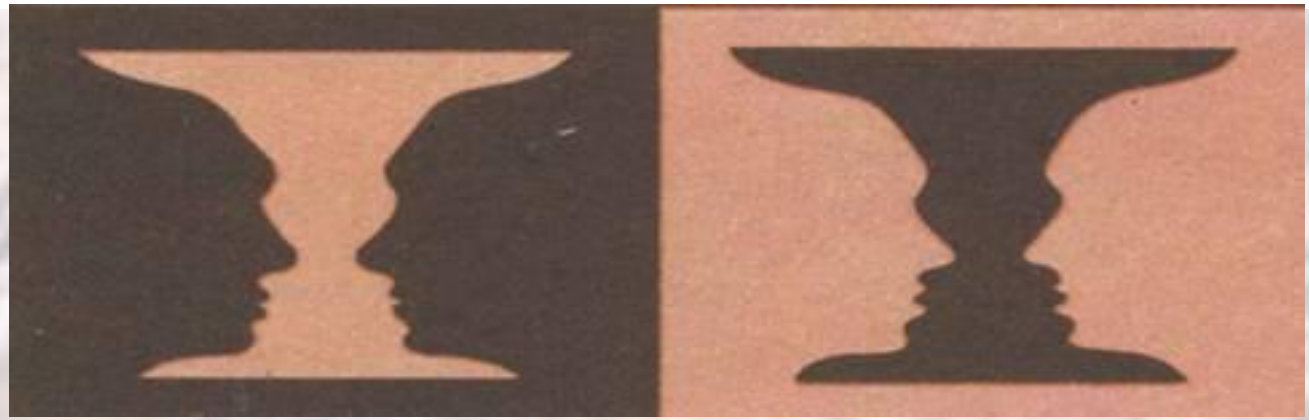

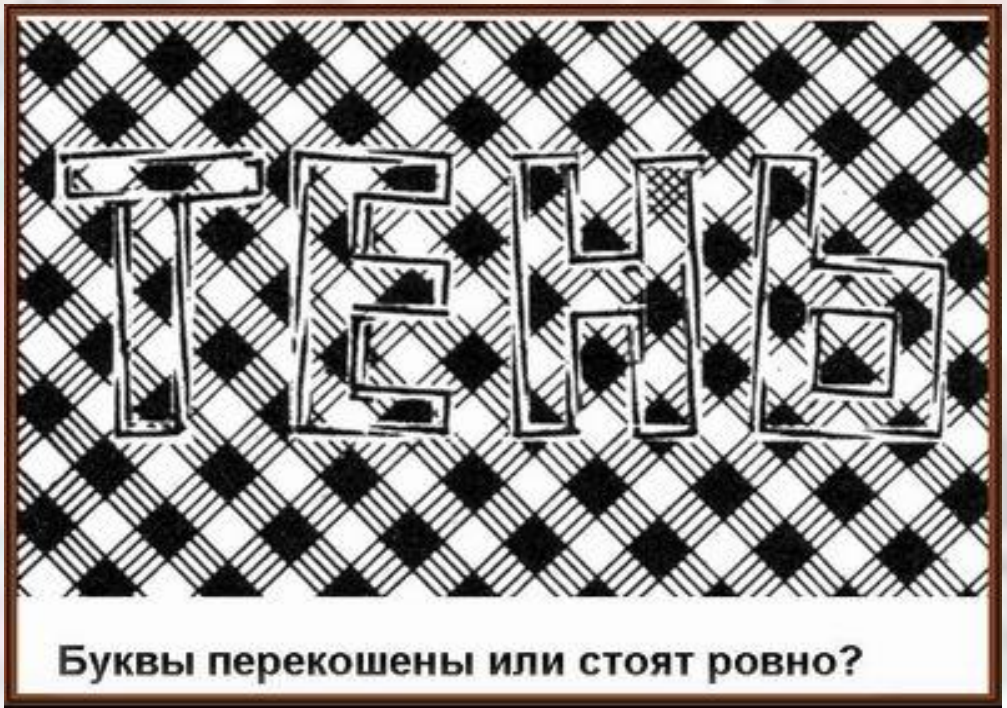

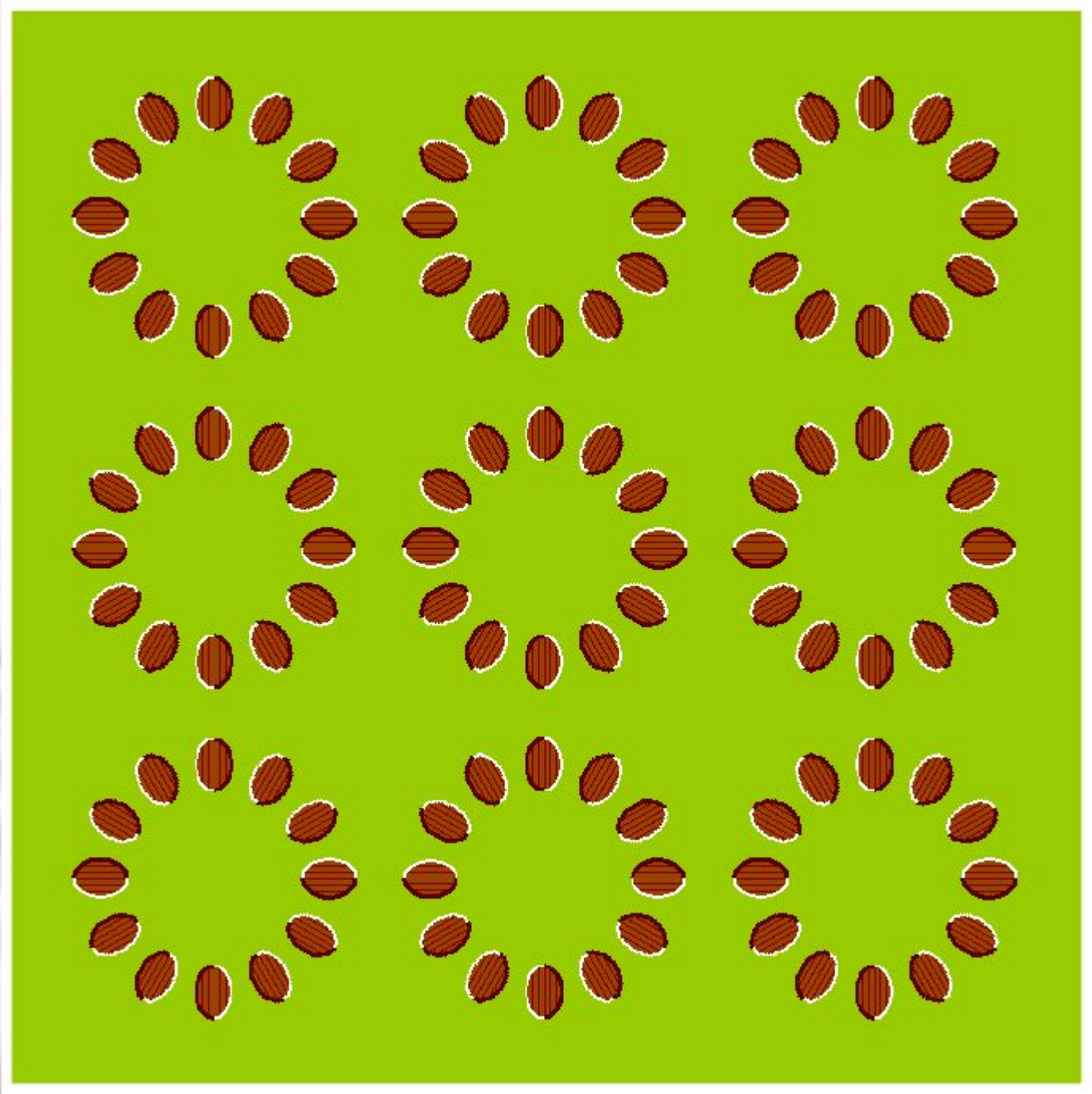

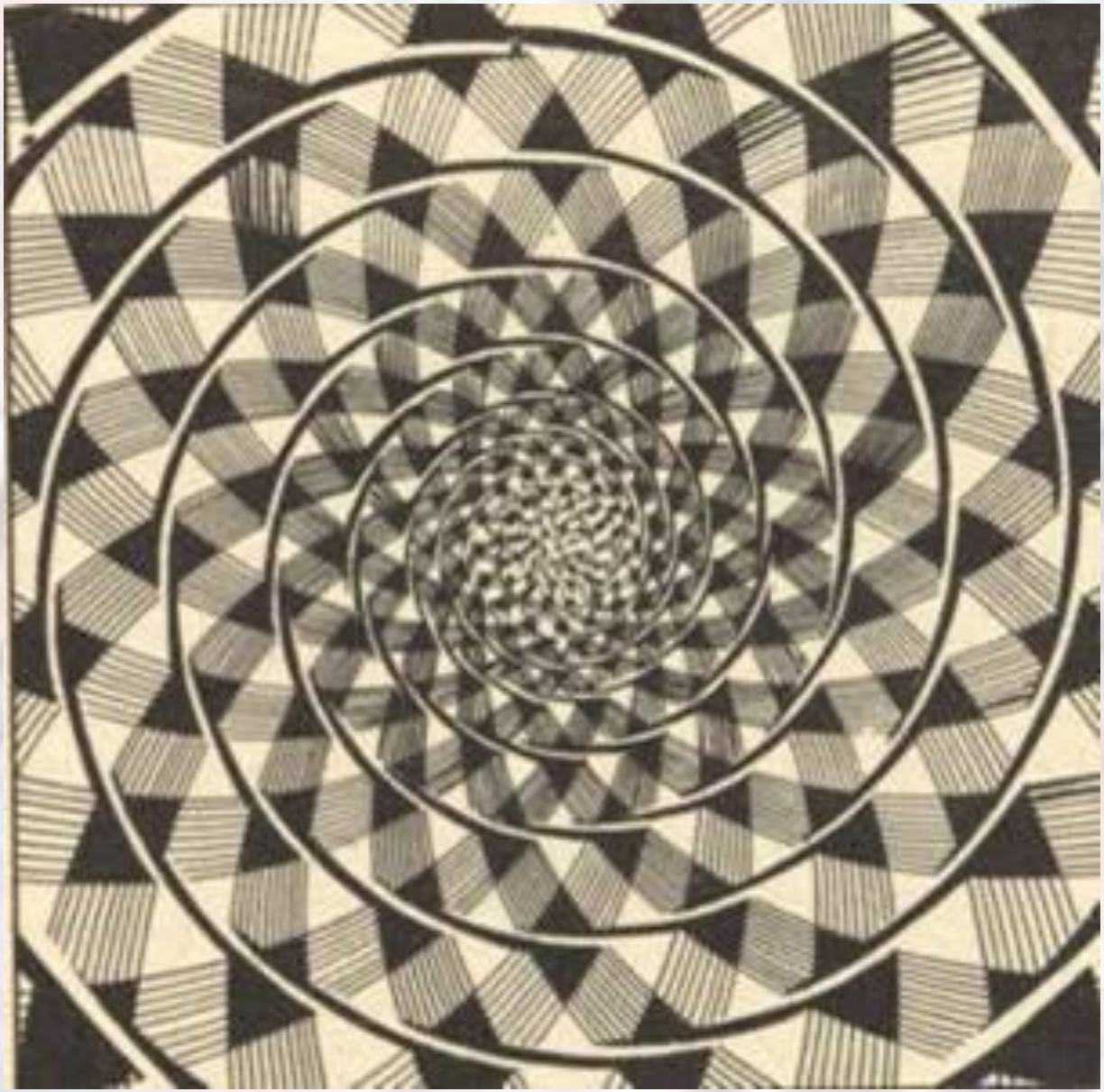

Буквы перекошены или стоят ровно?

Домашнее задание

1. §66-68
2. Теория
3. Презентация « просветление оптики»

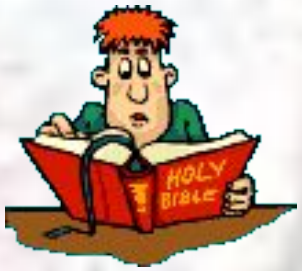