Электрическая цепь и электрическая схема.

Каневская О.Ю.
83 школа г.Санкт-Петербург

Электрическая цепь

Электрические цепи позволяют получать токи, направлять и распределять их так, чтобы разные устройства безотказно работали.

Электрическая цепь

Электрическая цепь состоит из:

- ✔ Источника тока
- ✔ Потребителей
- ✔ Управляющего элемента
- ✔ Соединительных проводов.

Возможно включение в цепь электроизмерительных приборов

Электрическая схема.

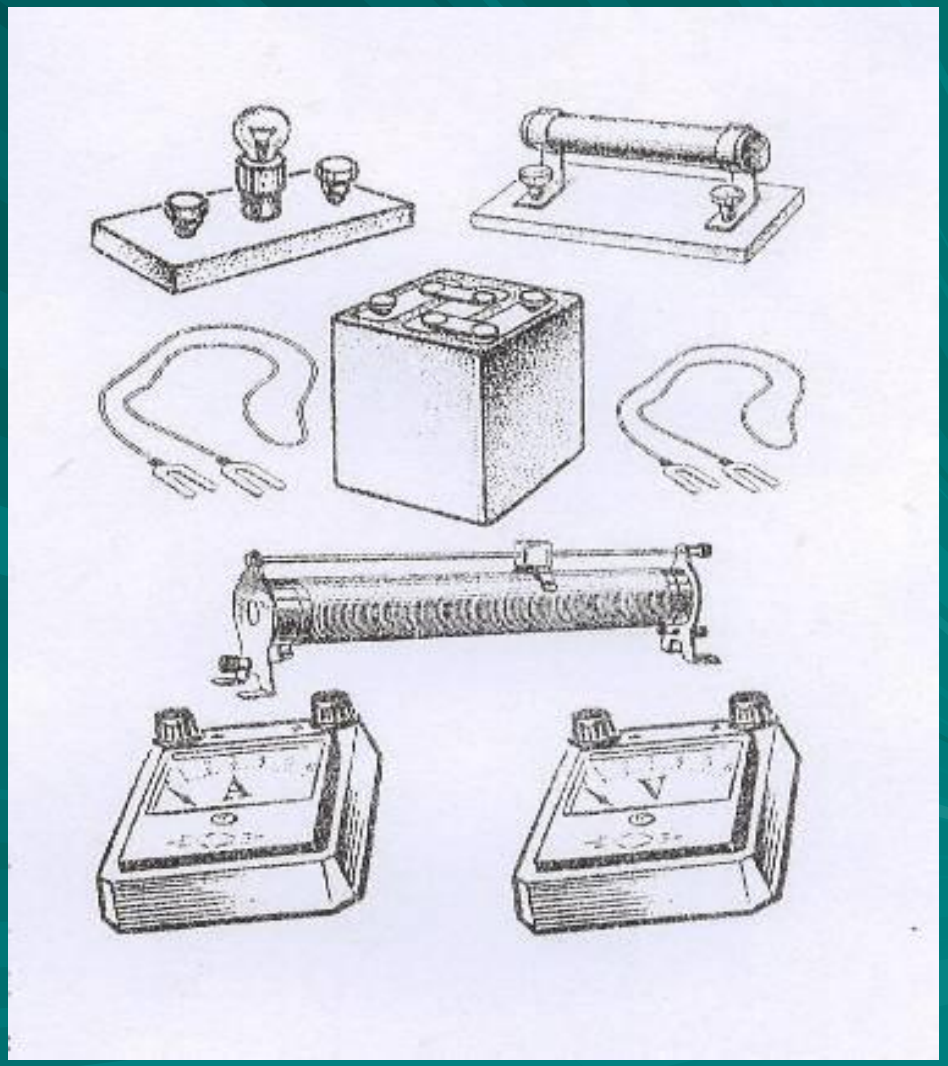

Электрическая схема – это рисунок электрической цепи, выполненный с помощью условных обозначений.

Электрическая цепь и электрическая схема.

В качестве источников тока могут использоваться:

- Гальванические элементы (батарейки)
- Аккумуляторы
- Генераторы
- Обычные бытовые розетки
- Солнечные батареи
- Атомные источники тока и т.д.

Источники тока

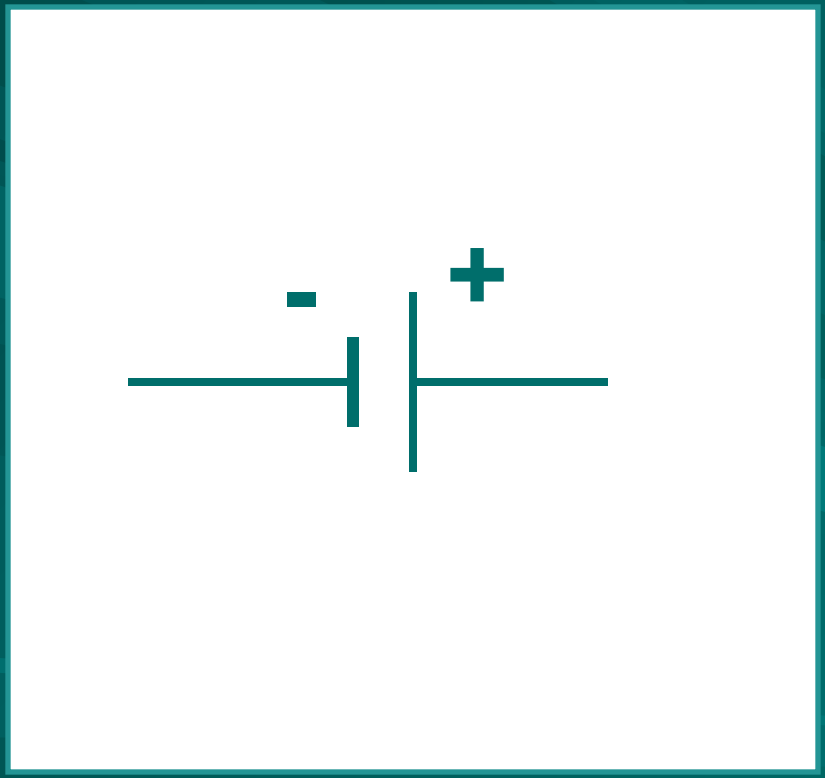

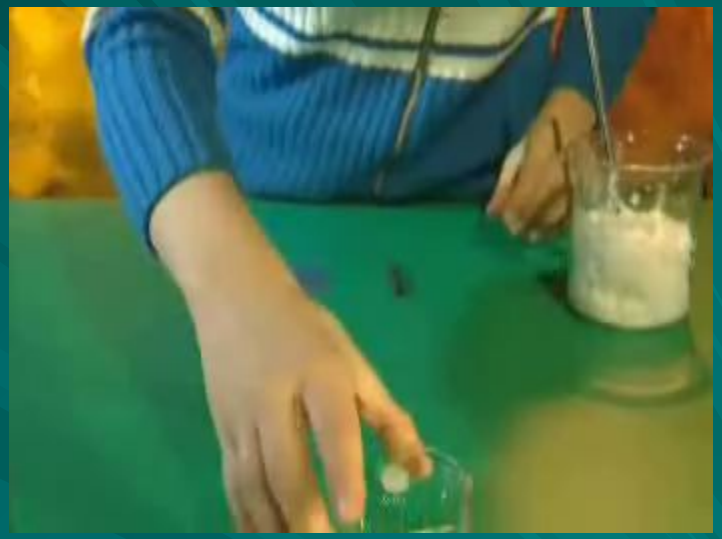

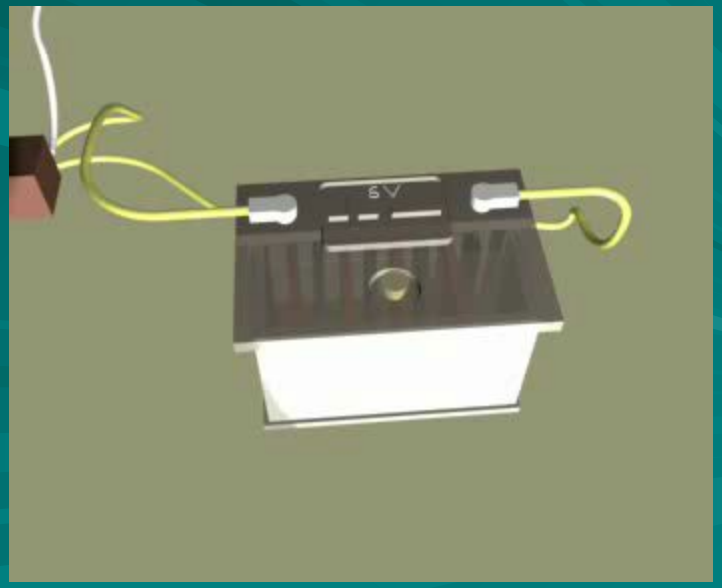

Электрическая цепь и электрическая схема.

Чаще всего потребителями являются:

- Электрические лампочки,
- Звонки,
- Резисторы,
- Реостаты,

Электрическая лампочка

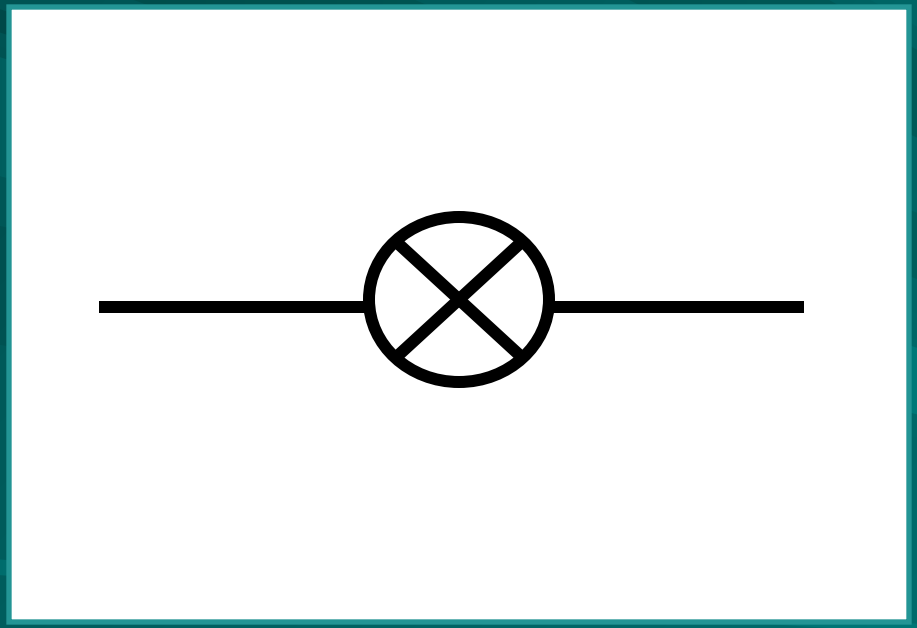

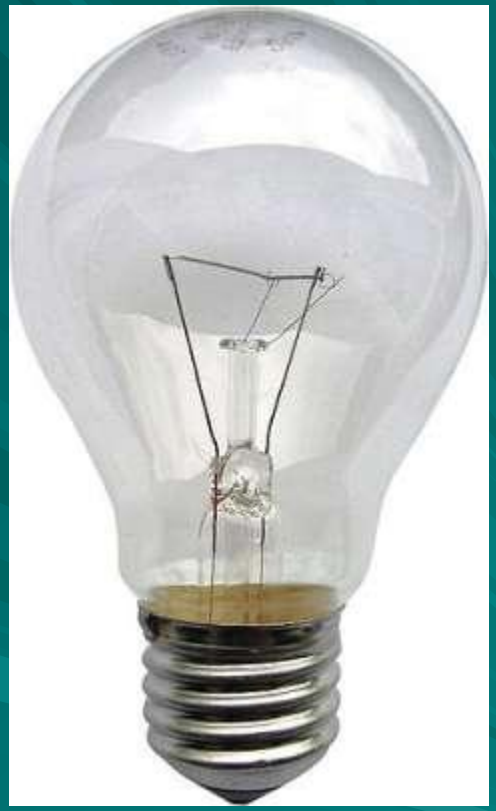

Электрический звонок

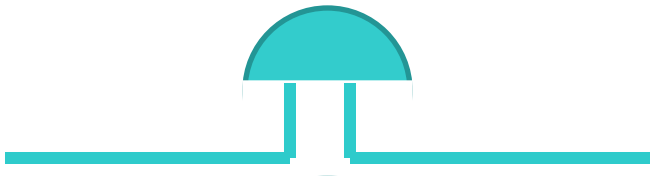

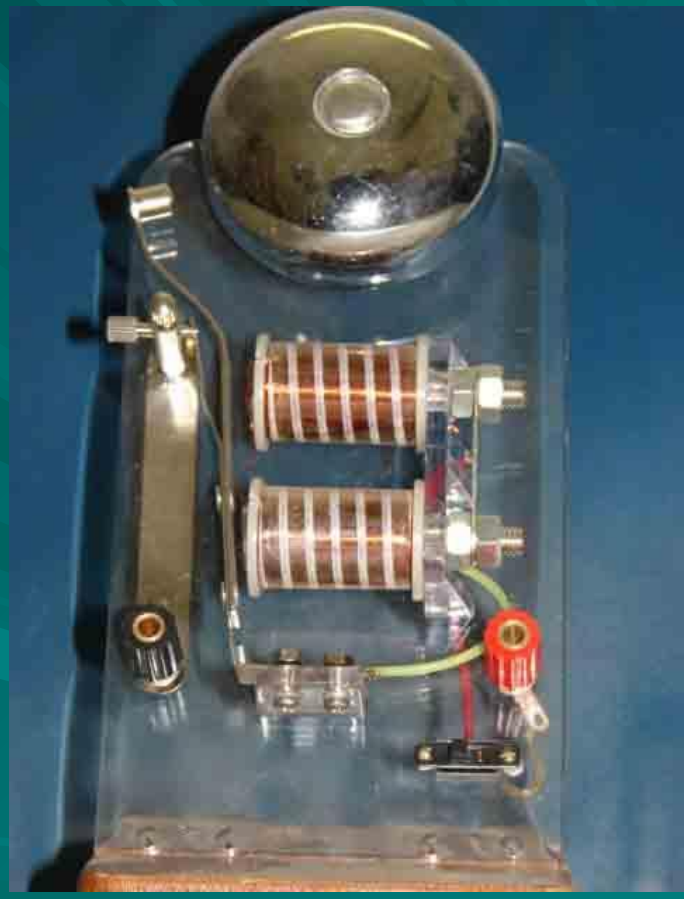

Резистор

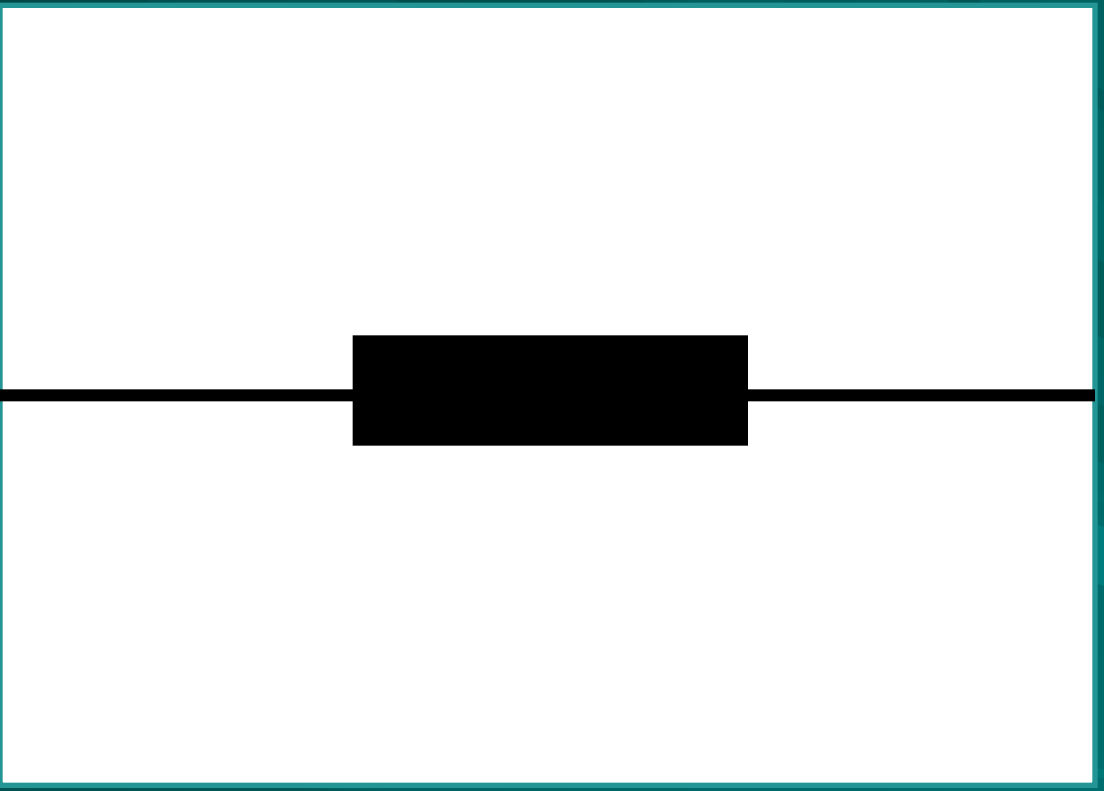

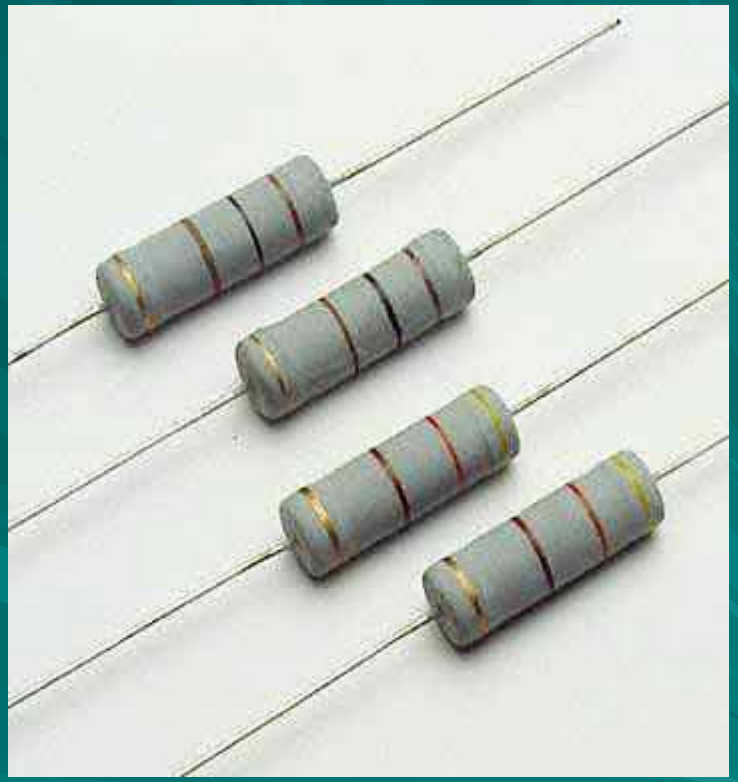

Реостат

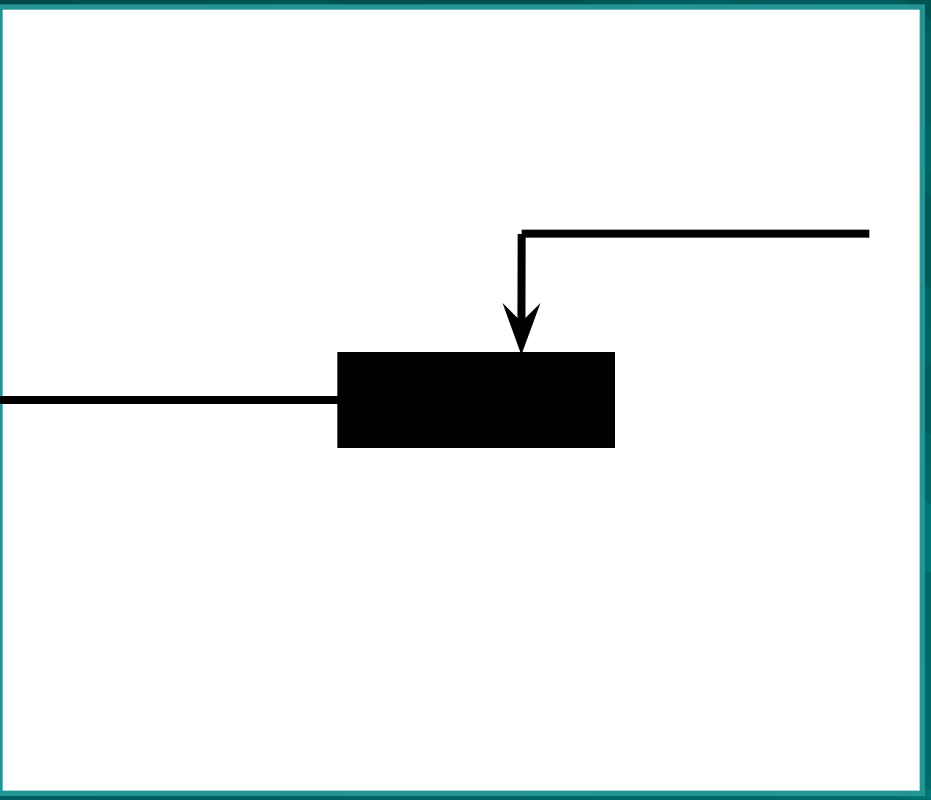

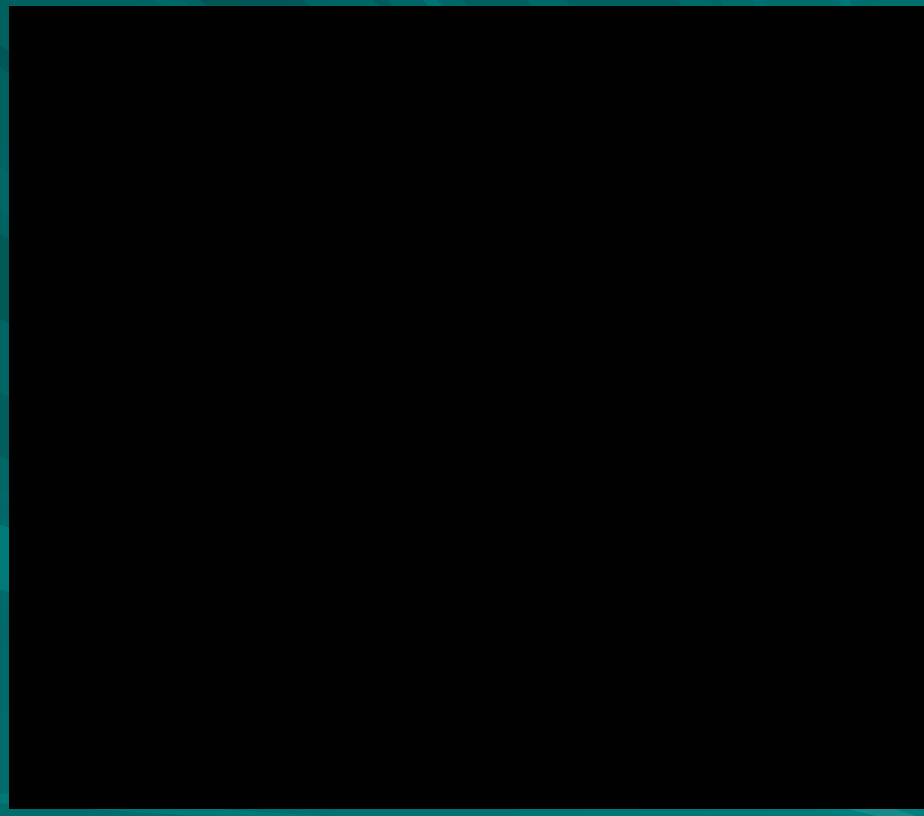

Электрическая цепь и электрическая схема.

- Для соединения и подключения элементов цепи используют провода.
- Для управления цепью – включать и выключать ее в нужные моменты, используют выключатели (ключи).
- Для того, чтобы можно было проводить измерения, в цепь включают измерительные приборы.

Выключатель (ключ)

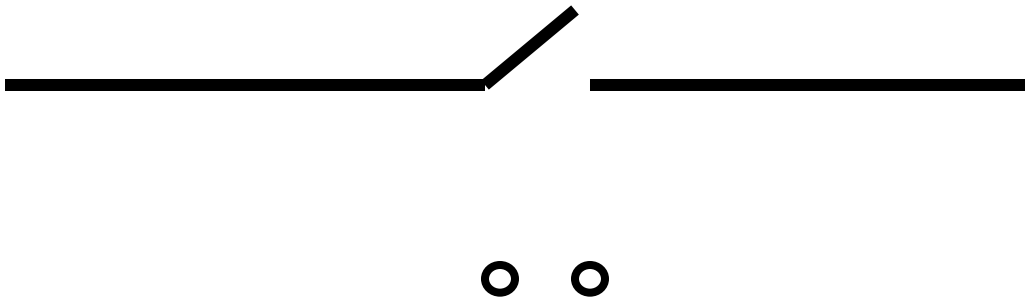

Электрическая цепь и электрическая схема.

1. Назовите основные элементы электрической цепи.
2. Как на схемах условно обозначаются:

   Батарейка

   Ключ

   Лампочка накаливания?

Электрическая цепь и электрическая схема.

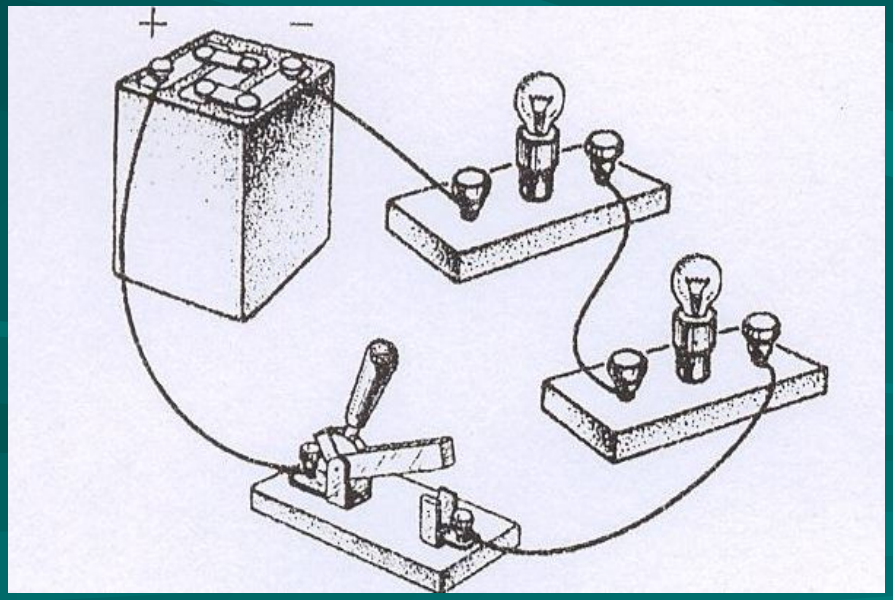

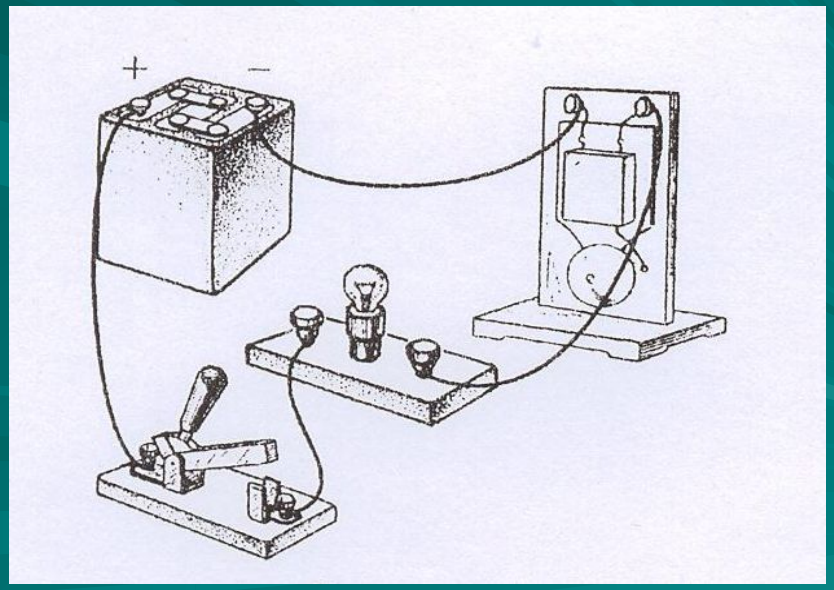

- Начертите схемы электрических цепей, изображенных на рисунках.
- Назовите элементы этих цепей. В чем сходства и различия этих цепей?

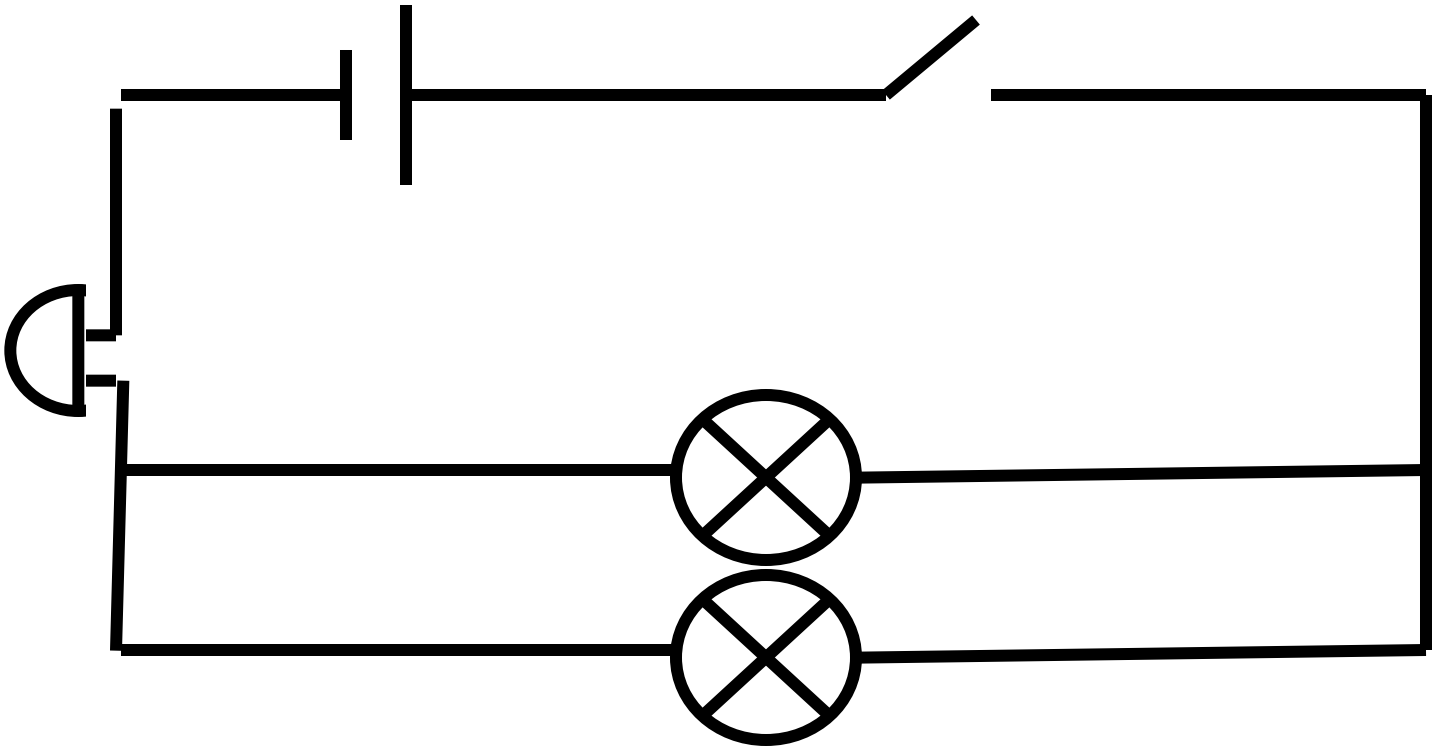

- Назовите все элементы данной электрической цепи.
- Где можно использовать эту цепь?

Электрическая цепь и электрическая схема.

- Домашнее задание:

- Прочитай по учебнику §33.
- Упражнение 13 стр. 79 (2,3,4,5).