Физические величины и их измерение

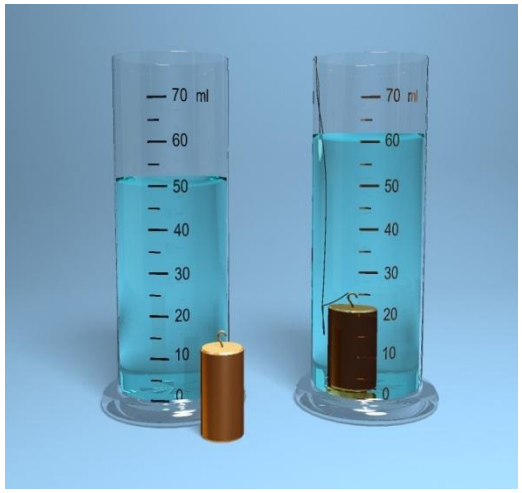

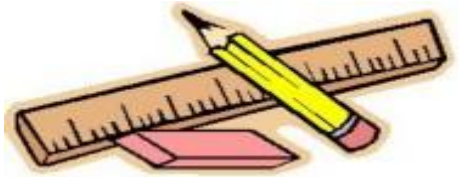

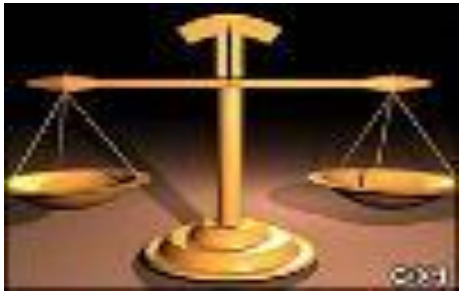

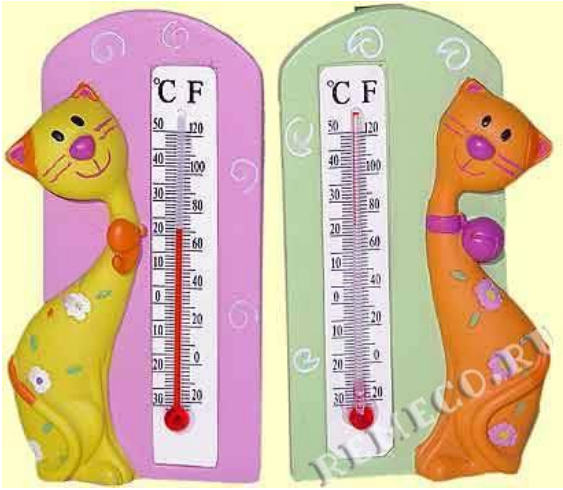

Физические величины:

высота *h* , масса *m*, путь *s*, скорость *v* , время *t*, температура *t*, объём *V* и т.д.

Измерить физическую величину –

это значит сравнить её с однородной величиной, принятой за единицу.

Единицы измерения физических величин:

О с н о в н ы е
Длина - 1 м - (метр)
Время - 1 с - (секунда)
Масса - 1 кг - (килограмм)

П р о и з в о д н ы е
Объем - 1 м³ - (метр кубический)
Скорость - 1 м/с - (метр в секунду)

Приставки к названиям единиц:

Кратные приставки - увеличивают в 10, 100, 1000 и т.д. раз		
г - гекто (×100)	к – кило (× 1000)	М – мега (× 1000 000)

1 км (километр)
1 км = 1000 м = 10^3 м

1 кг (килограмм)
1 кг = 1000 г = 10^3 г

Кратные приставки используют при измерении больших расстояний, масс , объемов, скоростей и т. п.

Дольные приставки – уменьшают в 10, 100, 1000 и т.д. раз		
д – деци (×0, 1)	с – санти (× 0, 01)	м – милли (× 0, 001)

1 дм (дециметр) 1дм = 0,1 м

1 см (сантиметр) 1см = 0,01 м

1 мм (миллиметр) 1мм = 0,001 м

Дольные приставки используют при измерении малых расстояний, скоростей, масс, объёмов и т.п.

Физические измерительные приборы:

- каждый прибор предназначен для измерения определённой физической величины;
- каждый прибор, как правило, имеет шкалу;
- шкалы приборов, предназначенных для измерения одной физической величины, могут отличаться ценой деления.

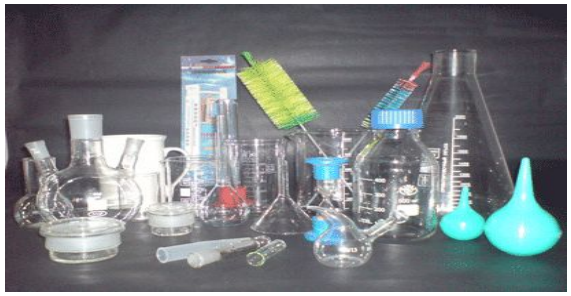

Мензурки для измерения объемов жидкостей

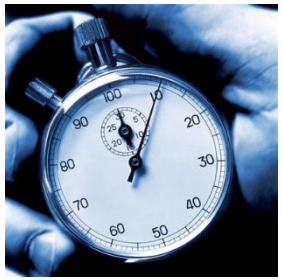

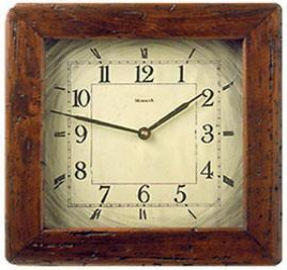

Часы и секундомер для измерения времени

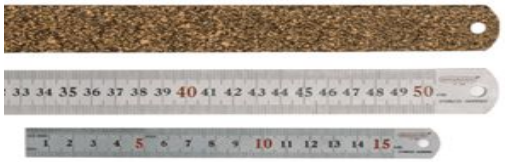

Линейки для измерения длин отрезков

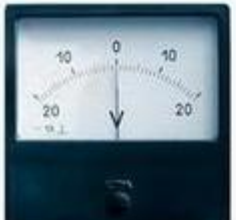

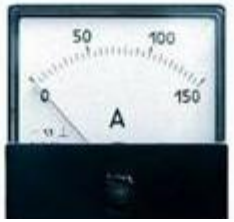

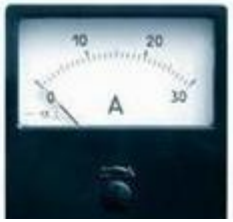

Амперметры и вольтметры для измерения силы электрического тока и напряжения в цепи

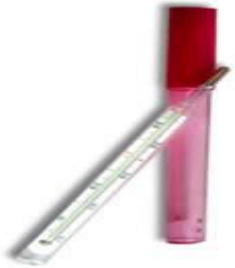

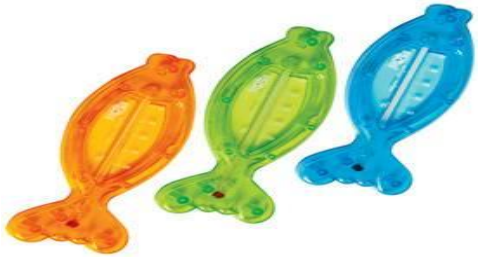

Термометры для измерения температуры

Ц е н а д е л е н и я прибора:

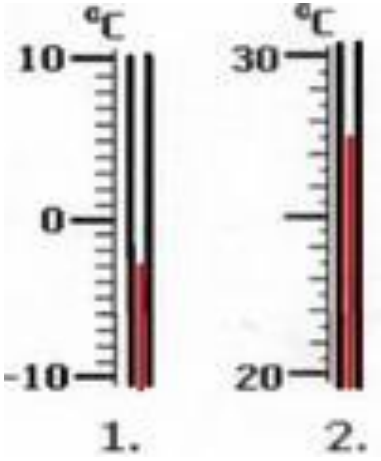

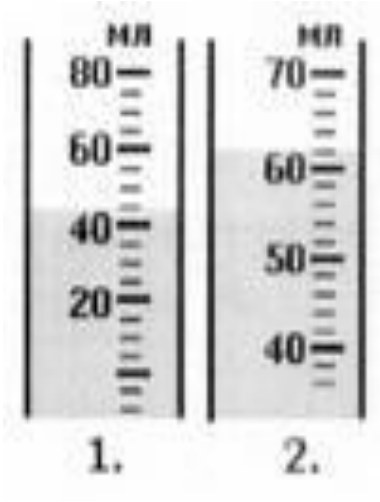

Цена деления ***прибора показывает, какому значению величины соответствует самое малое деление шкалы.***

Чтобы определить цену деления шкалы, необходимо:

- ***найти два ближайших штриха шкалы, возле которых написаны значения величин;***
- ***вычесть из большего значения меньшее и разделить результат вычитания на число делений, находящихся между выбранными штрихами.***

Пример ***(см. рис.1 внизу): (80 – 60) : 4 = 5 мл, т.е. цена деления мензурки № 1 равна 5 мл***

Задание: Определите цену деления приборов, изображенных на рисунках.

Определите цену деления приборов:

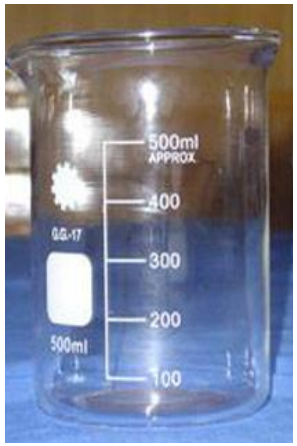

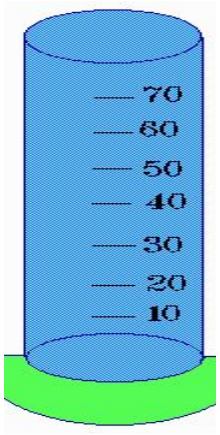

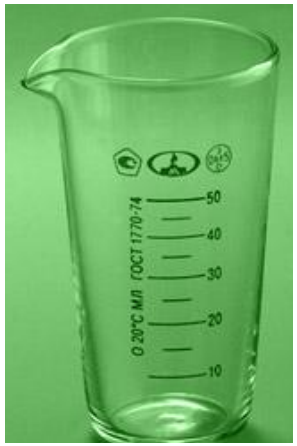

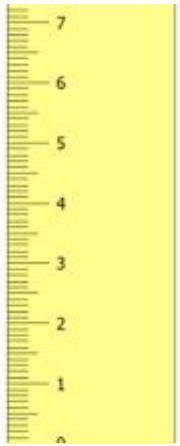

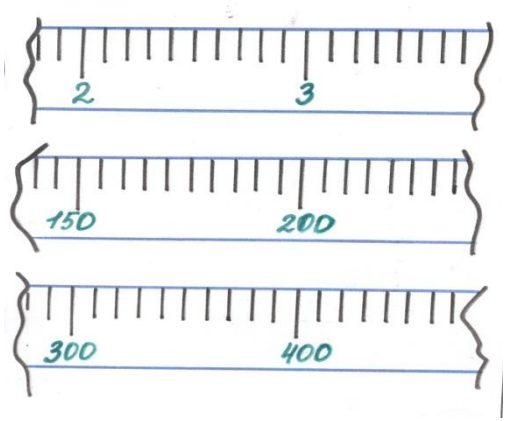

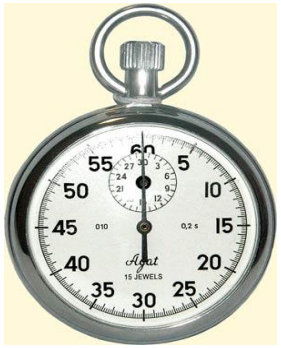

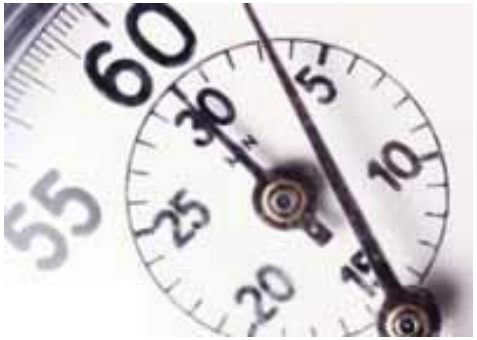

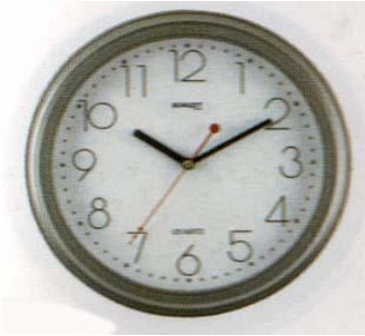

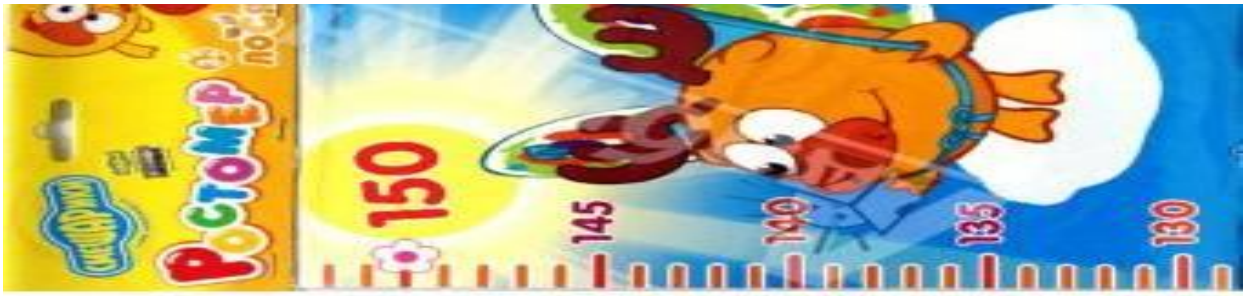

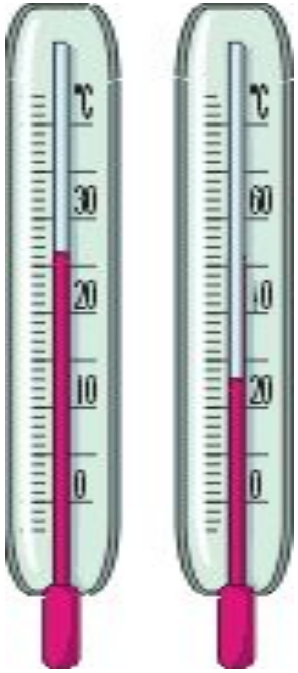