Кто хочет стать отличником по физике?

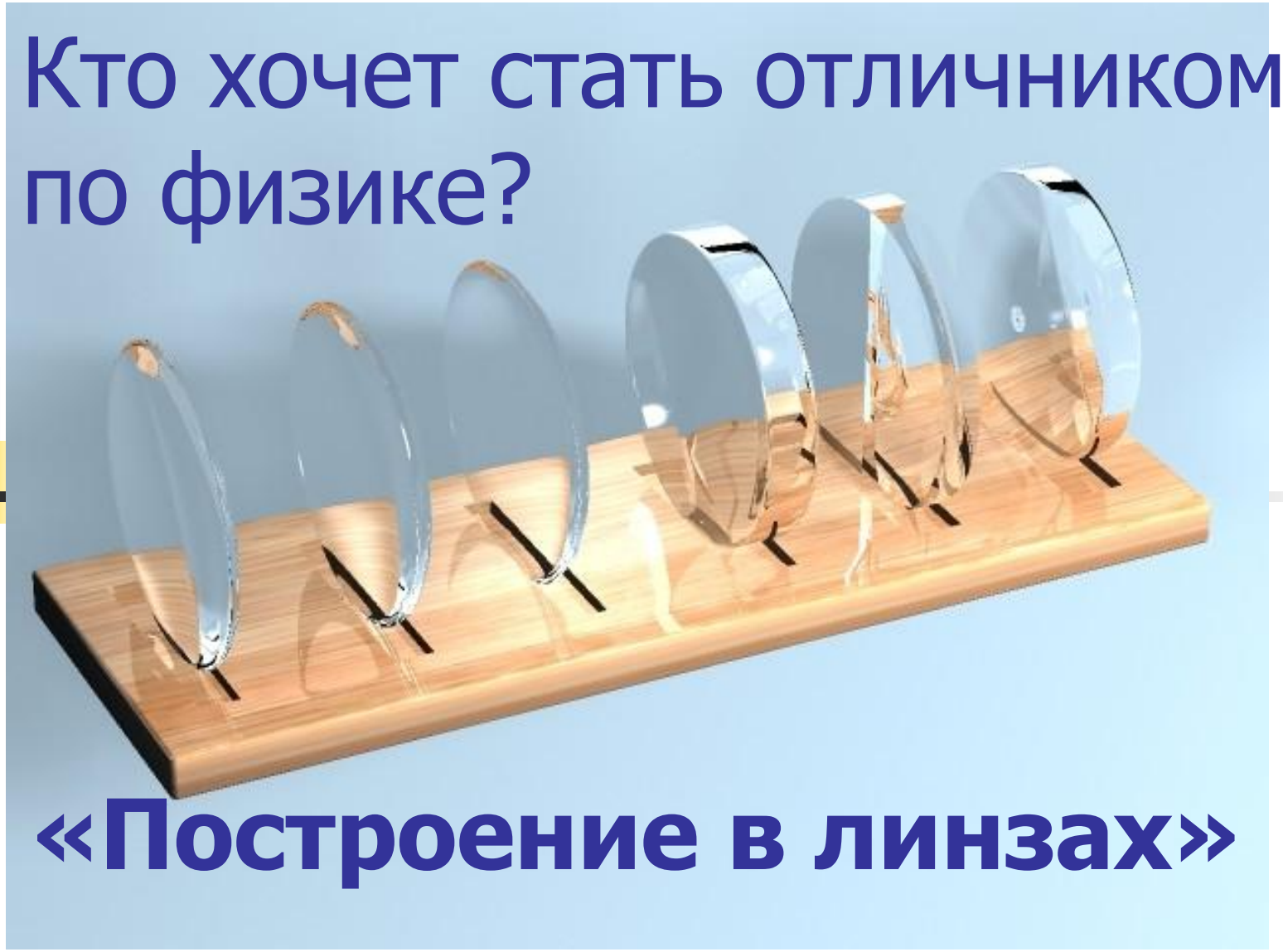

«Построение в линзах»

Источники информации

© Камзеева Елена Евгеньевна, 2006 г.

900igr.net

1.

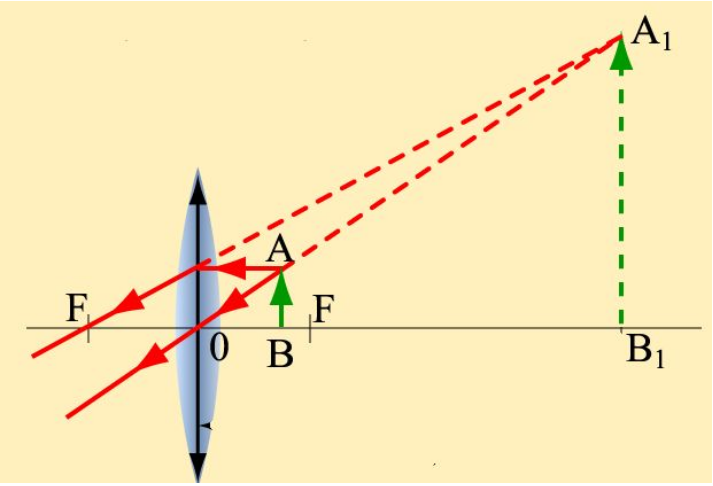

Собирающая линза, используемая в качестве лупы, дает

- А – действительное увеличенное изображение
- Б – действительное уменьшенное изображение
- В – мнимое уменьшенное изображение
- Г - мнимое увеличенное изображение

2.

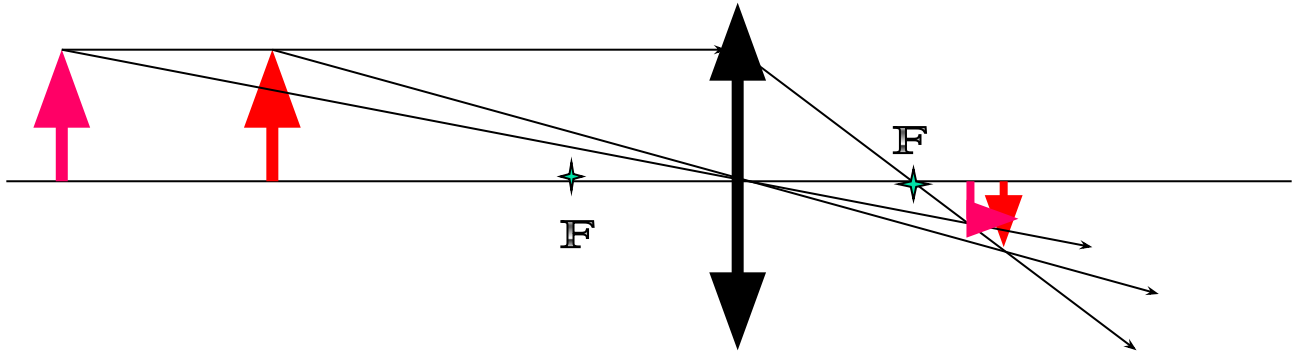

При фотографировании очень удаленного предмета фотоаппаратом, объективом которого служит собирающая линза с фокусным расстоянием f, плоскость фотопленки должна находиться от объектива на расстоянии

- А – Между линзой и фокусом (f)
- Б – Между f и 2f
- В – Равном f
- Г – Равном 2f

?

3.

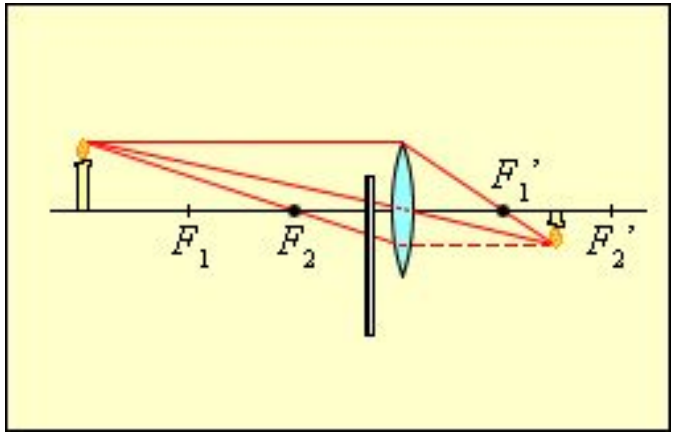

С помощью линзы на экране получено перевернутое изображение пламени свечи. Как изменятся размеры изображения, если часть линзы заслонить листом бумаги?

- А – часть изображения пропадет
- Б –размеры изображения не изменятся
- В – размеры увеличатся
- Г – размеры уменьшатся

?

4.

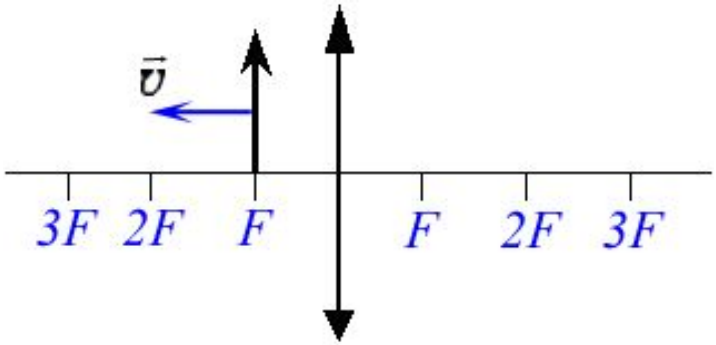

Предмет, расположенный вблизи фокуса тонкой собирающей линзы, передвигают к двойному фокусу (см. рис.). Его изображение при этом...

- А – приближается к двойному фокусу линзы
- Б – удаляется от двойного фокуса линзы
- В – удаляется от фокуса линзы
- Г – приближается вплотную к фокусу линзы

?

5.

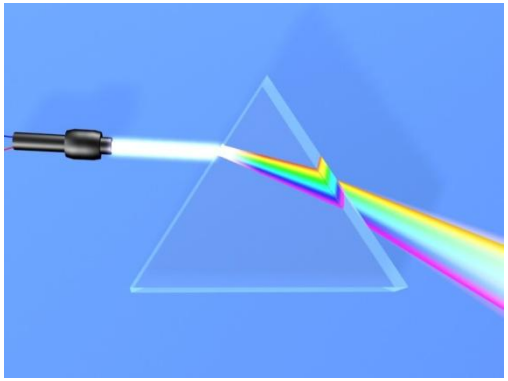

Хроматическая аберрация оптических систем объясняется тем, что показатель преломления света в стекле зависит от его…

- А – интенсивности
- Б – частоты
- В – степени поляризации
- Г – угла падения

?

6.

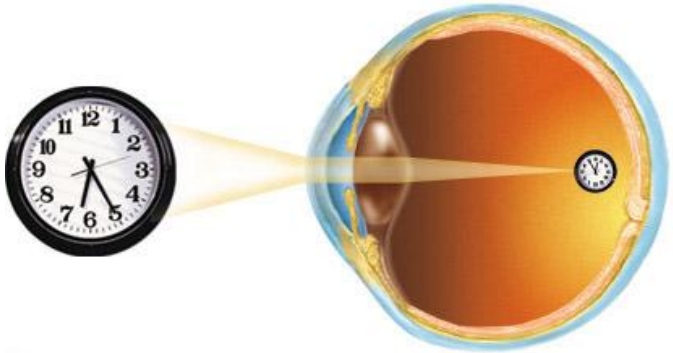

С каким оптическим прибором можно сравнить человеческий глаз как оптическую систему?

- А – с лупой
- Б – с проектором
- В – с фотоаппаратом
- Г – такого прибора не существует

?

Верно!!!

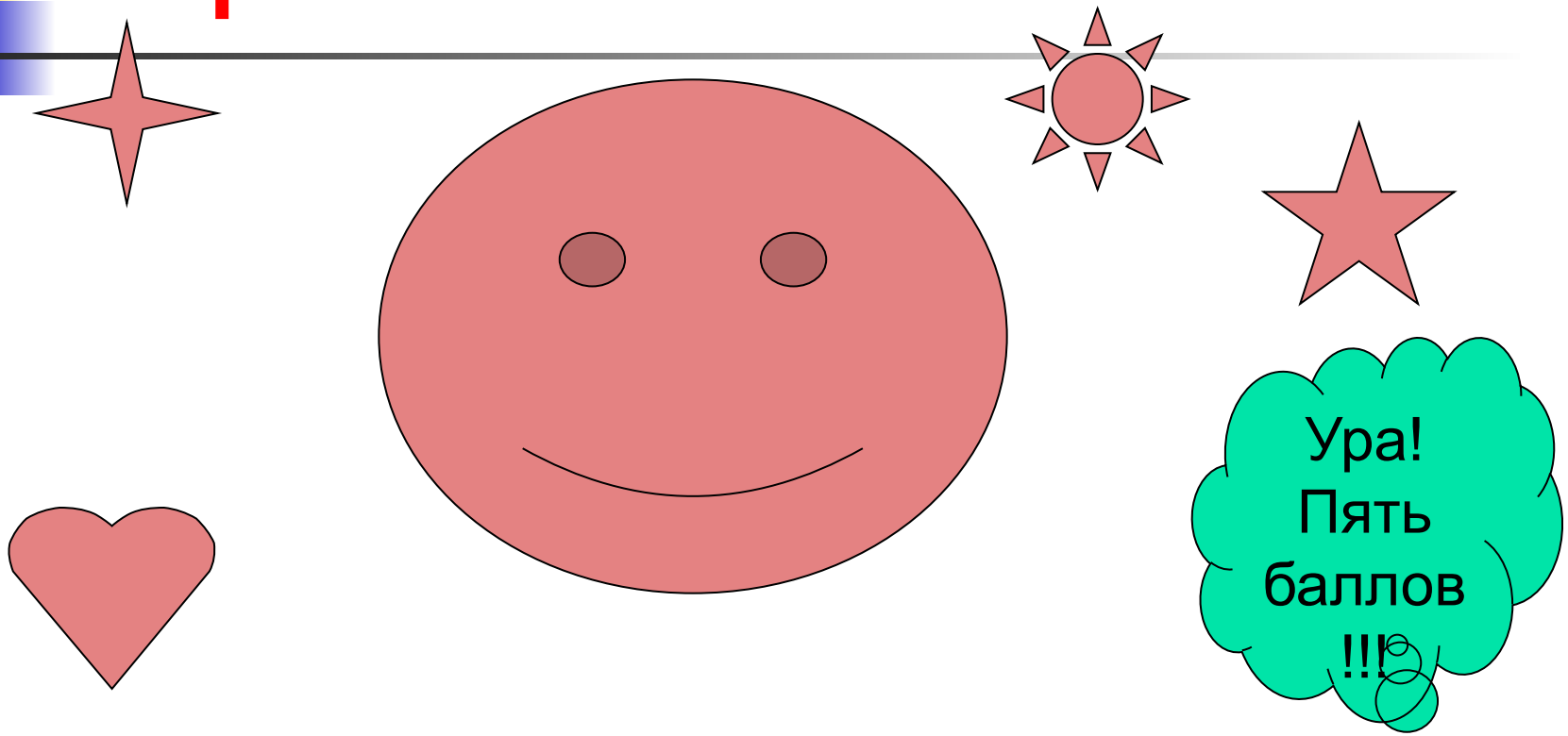

2 3 4 5 6

Ай-ай-ай!!!

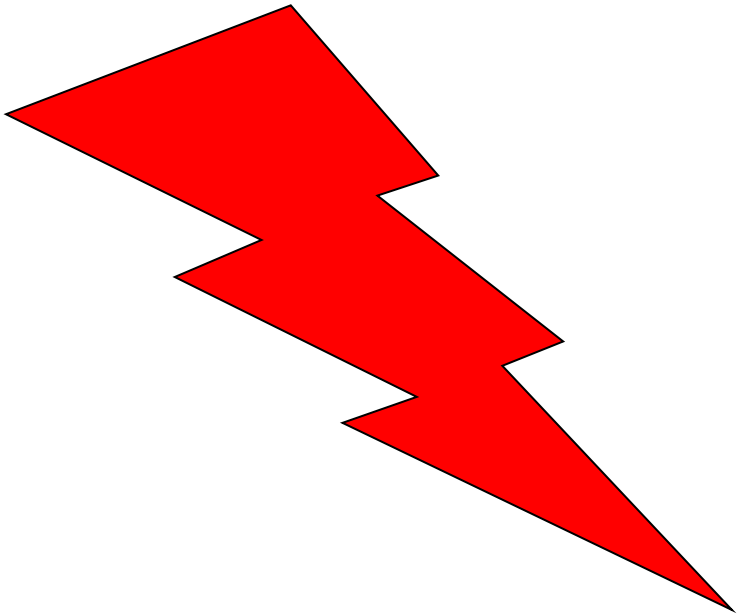

2 3 4 5 6

1. Собирающая линза, используемая в качестве лупы, дает

- А – действительное увеличенное изображение
- Г - мнимое увеличенное изображение

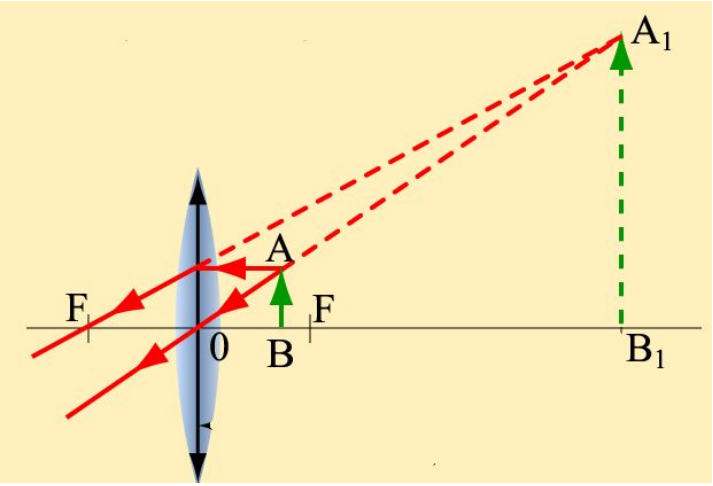

2. При фотографировании очень удаленного предмета фотоаппаратом, объективом которого служит собирающая линза с фокусным расстоянием f, плоскость фотопленки должна находиться от объектива на расстоянии

- В – Равном f
- Г – Равном 2f

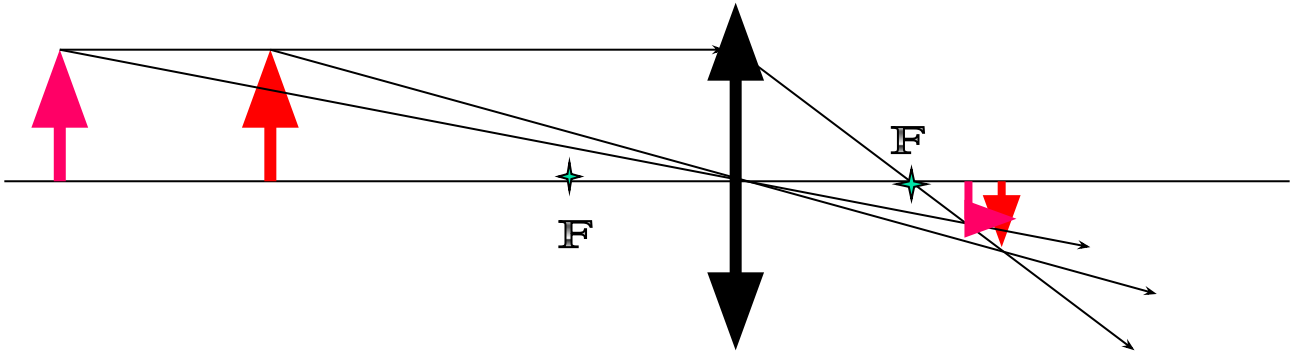

3.

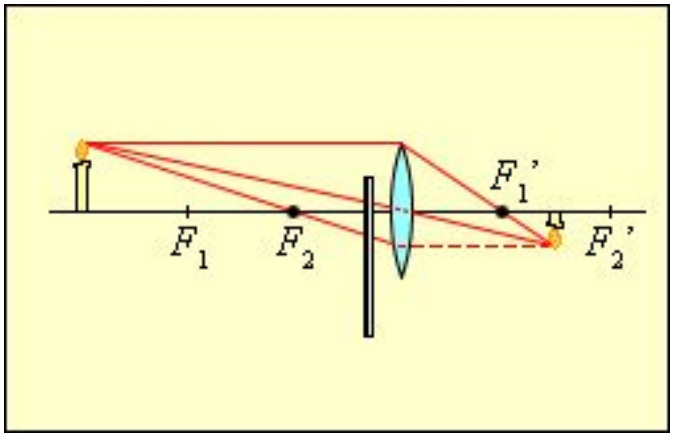

С помощью линзы на экране получено перевернутое изображение пламени свечи. Как изменятся размеры изображения, если часть линзы заслонить листом бумаги?

- А – часть изображения пропадет
- Б –размеры изображения не изменятся

4.

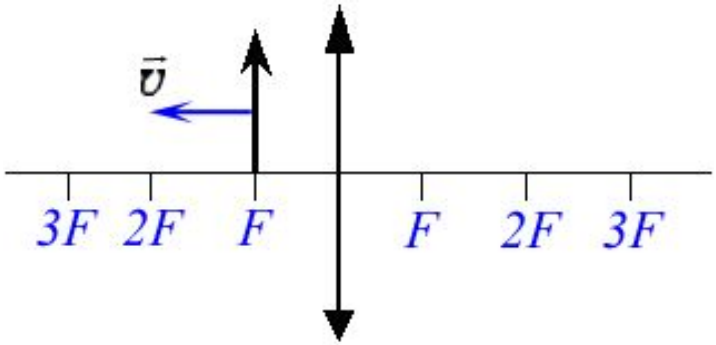

Предмет, расположенный вблизи фокуса тонкой собирающей линзы, передвигают к двойному фокусу (см. рис.). Его изображение при этом...

- А – приближается к двойному фокусу линзы
- Б – удаляется от двойного фокуса линзы

5.

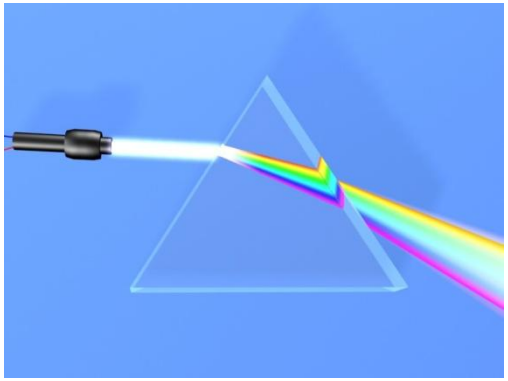

Хроматическая аберрация оптических систем объясняется тем, что показатель преломления света в стекле зависит от его…

- Б – частоты
- В – степени поляризации

6.

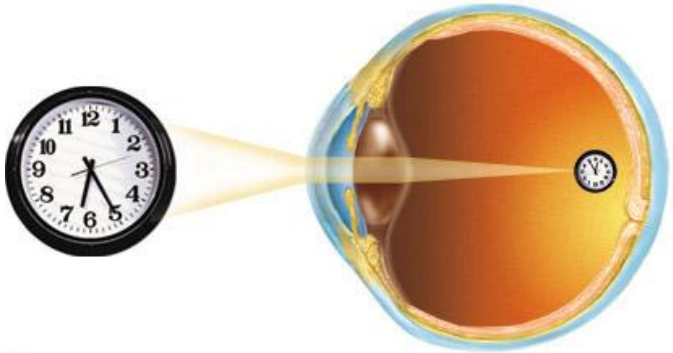

С каким оптическим прибором можно сравнить человеческий глаз как оптическую систему?

- Б – с проектором
- В – с фотоаппаратом

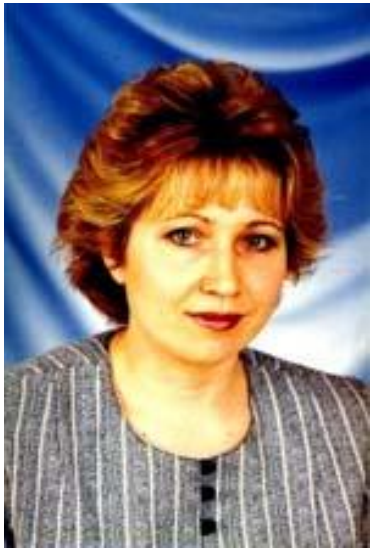

Вот уже в течение 4-х лет для опроса на уроках физики я использую игру «Кто хочет стать отличником по физике?» (идея заимствована из телевизионной игры). Игра занимает 3-4 минуты и очень оживляет урок. Правила игры: ученик у доски (точнее, у экрана проектора) получает 6 вопросов и имеет право взять две подсказки: попросить компьютер убрать два неправильных ответа ? и получить помощь класса (так что в напряжении все учащиеся!). Каждый неправильный ответ снижает оценку на балл.

При составлении презентации использовались материалы:

1. CD «Медиатека по физике», Виртуальная школа Кирилла и Мефодия
2. CD «Подготовка к ЕГЭ. Физика», ФИЗИКОН