Измерение размеров малых тел.

Лабораторная работа № 2

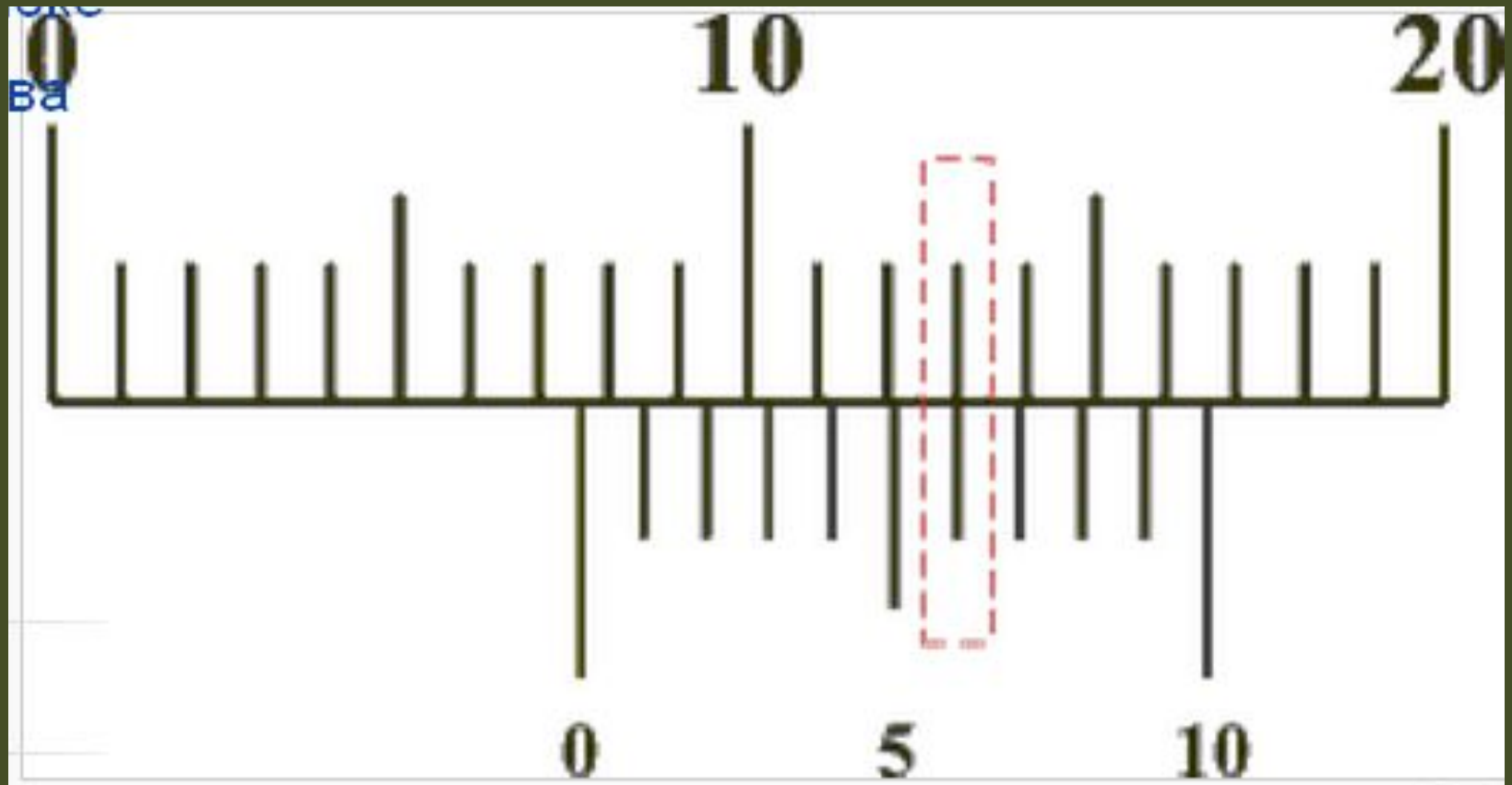

Но́ниус вспомогательная шкала, служащая для более точного определения количества долей делений.

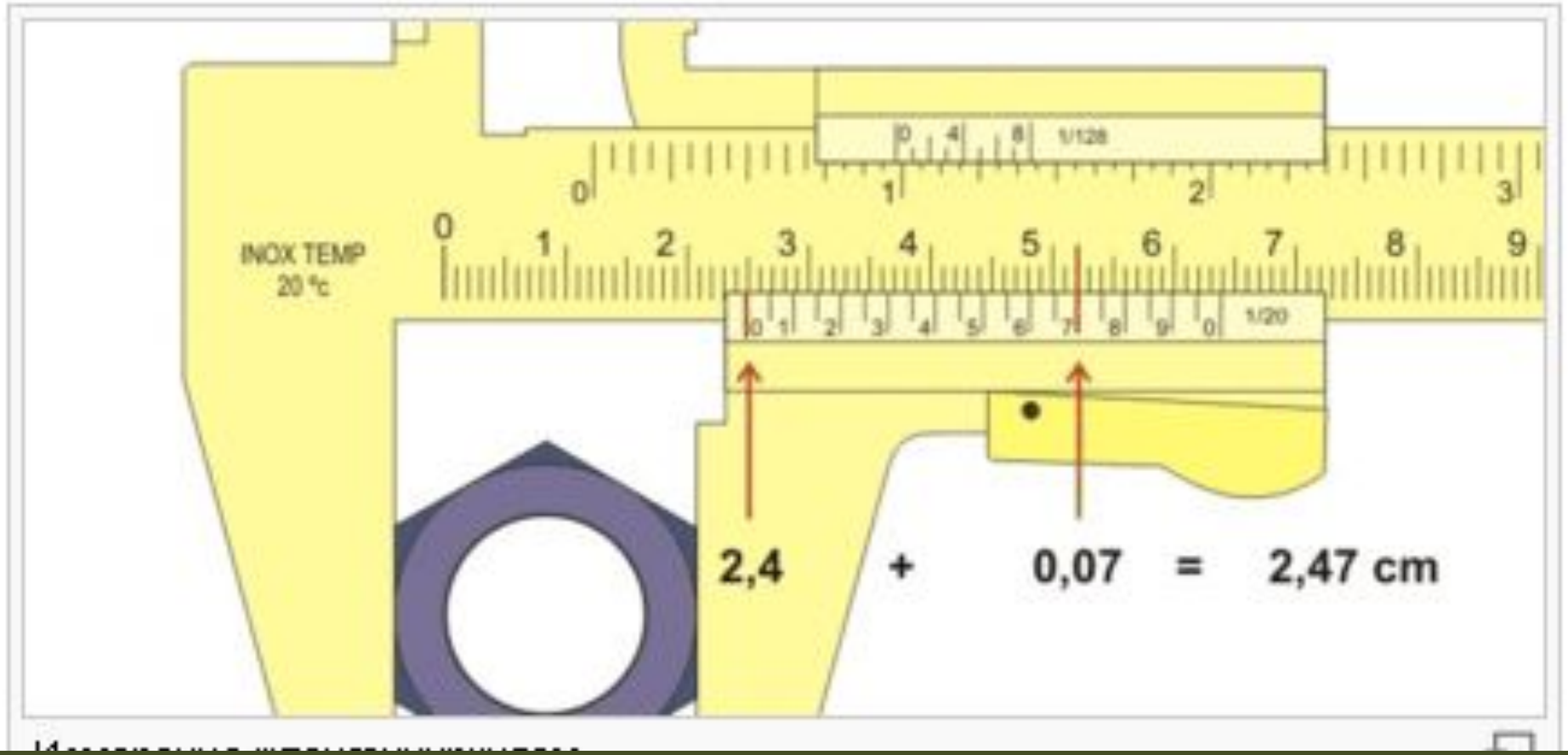

На этом рисунке нониус (нижняя шкала) показывает 7 целых 6 десятых деления основной (верхней) шкалы.

INOX TEMP
20 °c
1/128
1/20
2,4 + 0,07 = 2,47 cm

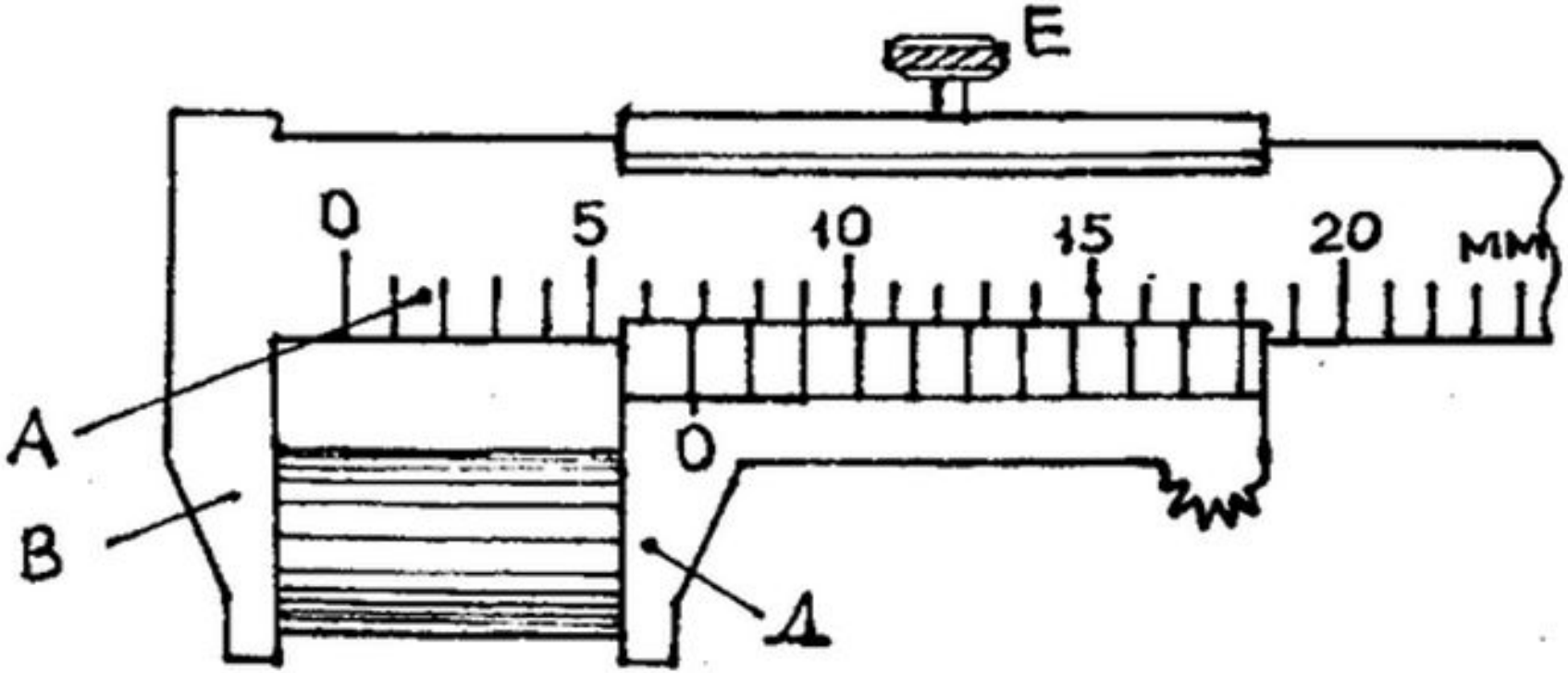
E
0
5
10
15
20
MM
A
B
0
Δ

Определение размеров малых тел методом рядов

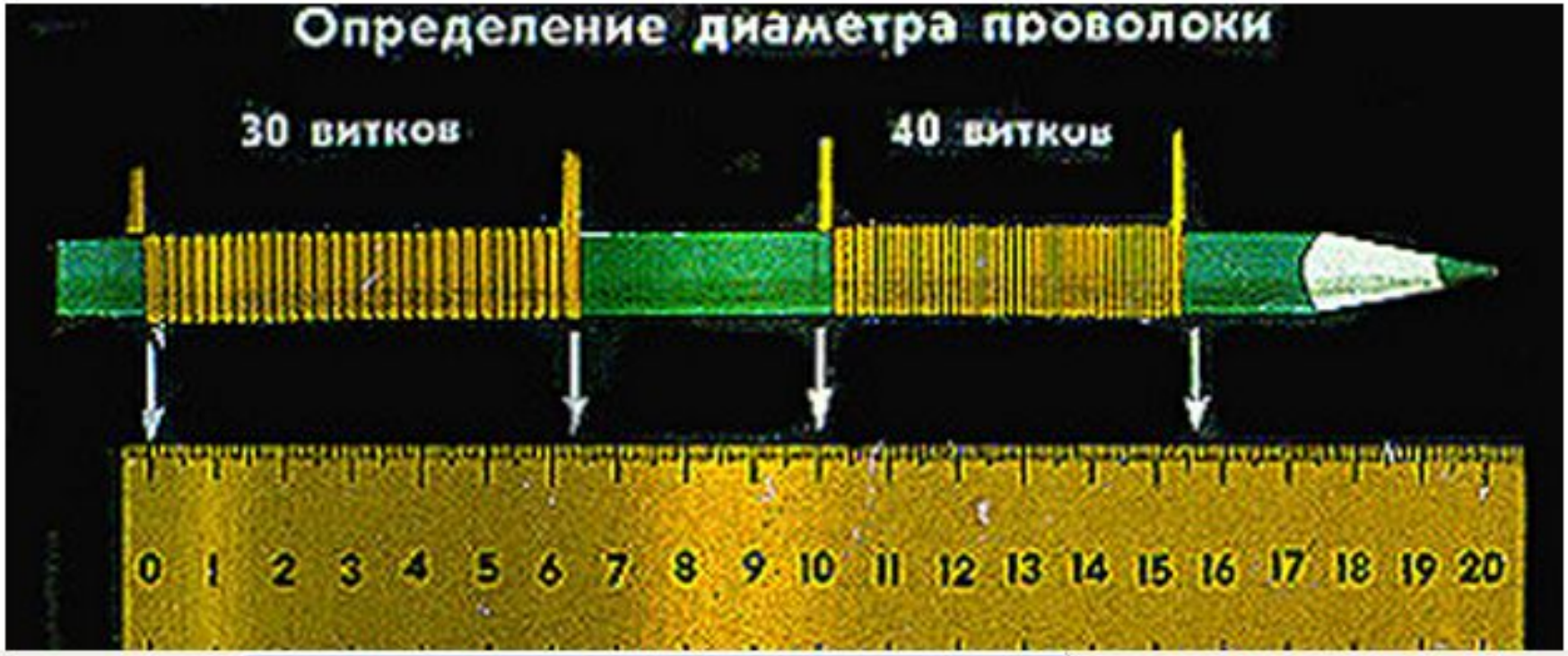

Определите средний диаметр рисового зерна.

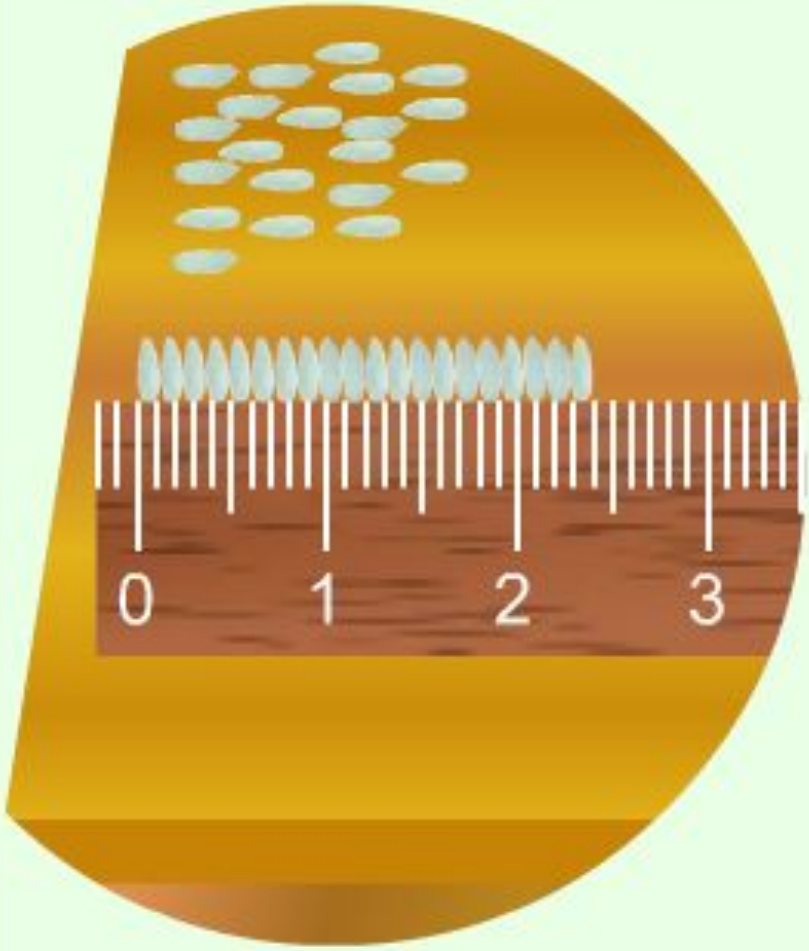

$N =$ 20 штук

$L =$ 24 мм

$d = \frac{L}{N} =$ 1,2 мм

Лабораторная работа № 2

Измерение размеров малых тел.

Цель: *Научиться выполнять измерения способом рядов.*

Оборудование: *Линейка, горох, пшено, проволока.*

что	N (число частиц в ряду)	L, мм (длина ряда)	d, мм (Размер одной частицы)
горох			
пшено			
проволока			
Молекулы (на фото)			

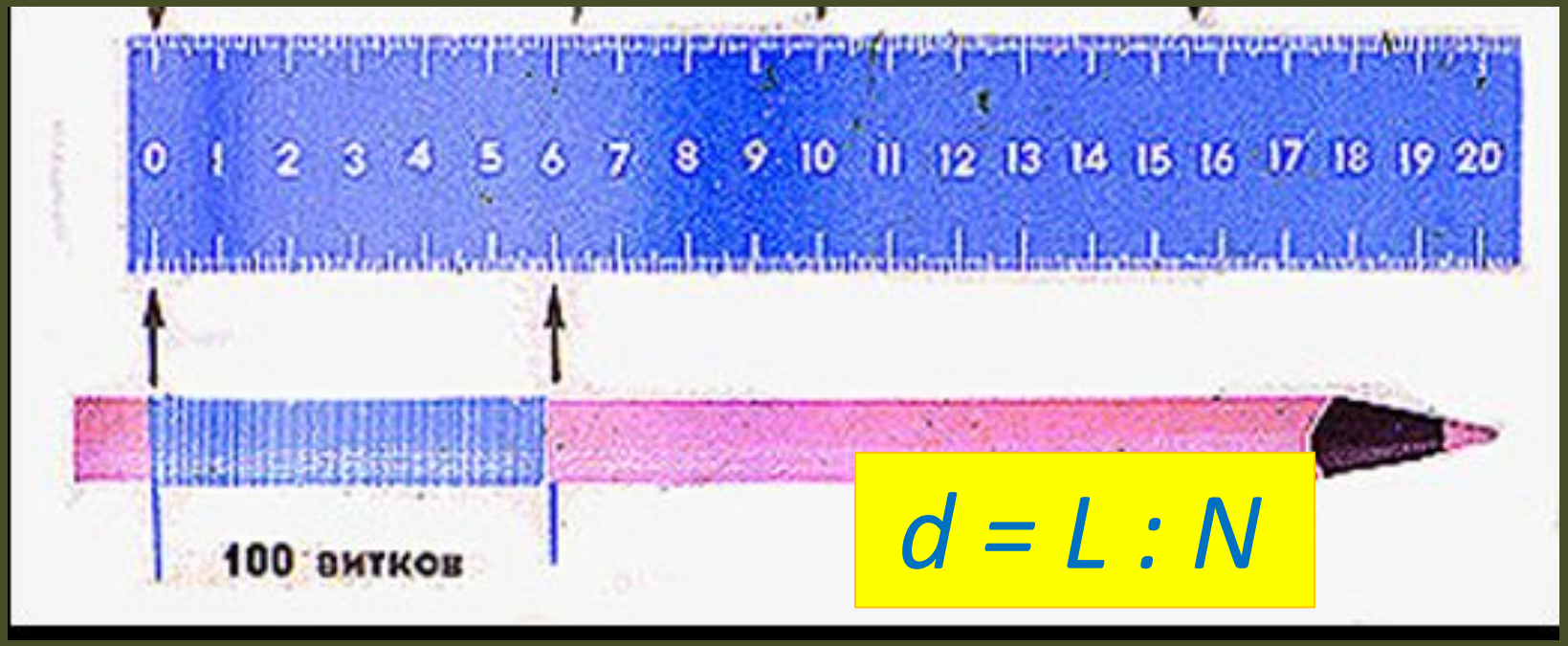

Расположите некоторое количество (N) тел вплотную друг к другу в ряд, измерьте длину ряда.(L)

Рассчитайте по формуле размер одного тела (d)

$$d = L : N$$

Запишите результаты в таблицу.

(*)Вычислите реальный размер молекул:

Учтите, что на фотографии в учебнике молекулы в 70 000 раз крупнее, чем в реальности.

(*) Попробуйте записать результат в стандартном виде:

$$0,\underbrace{000\ldots000}_{n}1 = 0,1\cdot10^{-n}$$

НАПРИМЕР: $0,00000102 = 0,102\cdot10^{-5}$

Дома:

§ 7; 8.