Магнитные явления

Работа выполнена учителем физики высшей категории Щетининой Т.В.

Prezentacii.com

Цели урока :

1.Развивающая

2. Обучающая

3. Воспитательная

План восхождения

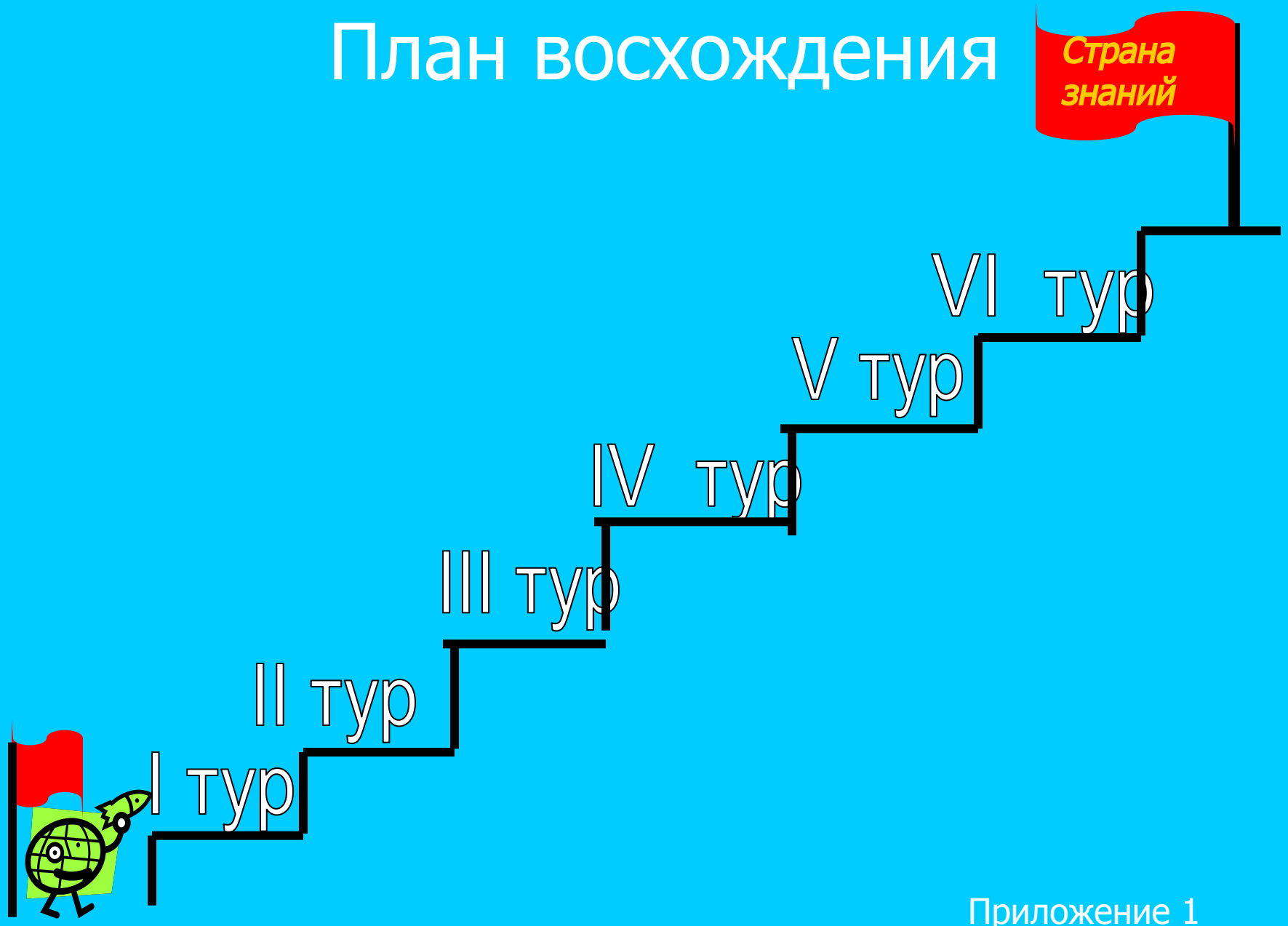

Приложение 1

I тур

Проверь себя

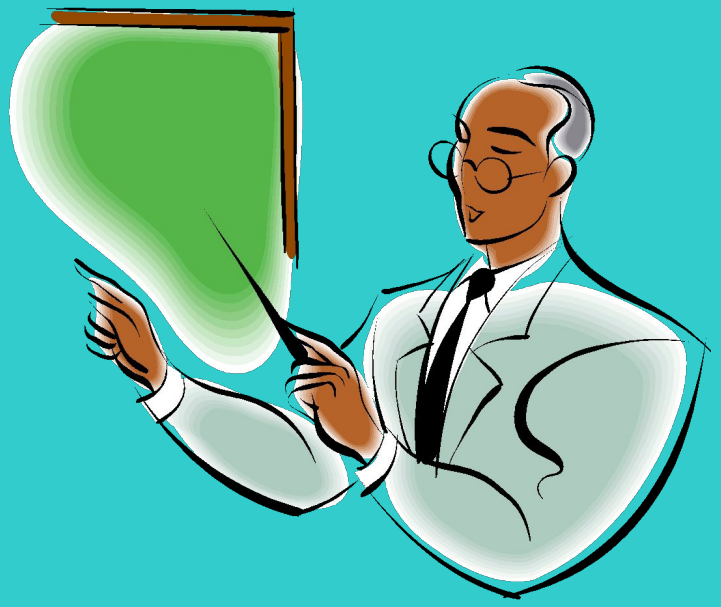

Приложение 2

1. Между проводниками с током возникают силы взаимодействия. Как эти силы называются?

Правильный ответ: магнитные силы

Приложение 3

2. Магнитная стрелка имеет два полюса:

Правильный ответ: северный и южный полюса

Приложение 4

3.Магнитное поле существует вокруг любого проводника с током, т. е. вокруг ..... электрических зарядов.

Правильный ответ: подвижных

Приложение 5

4.

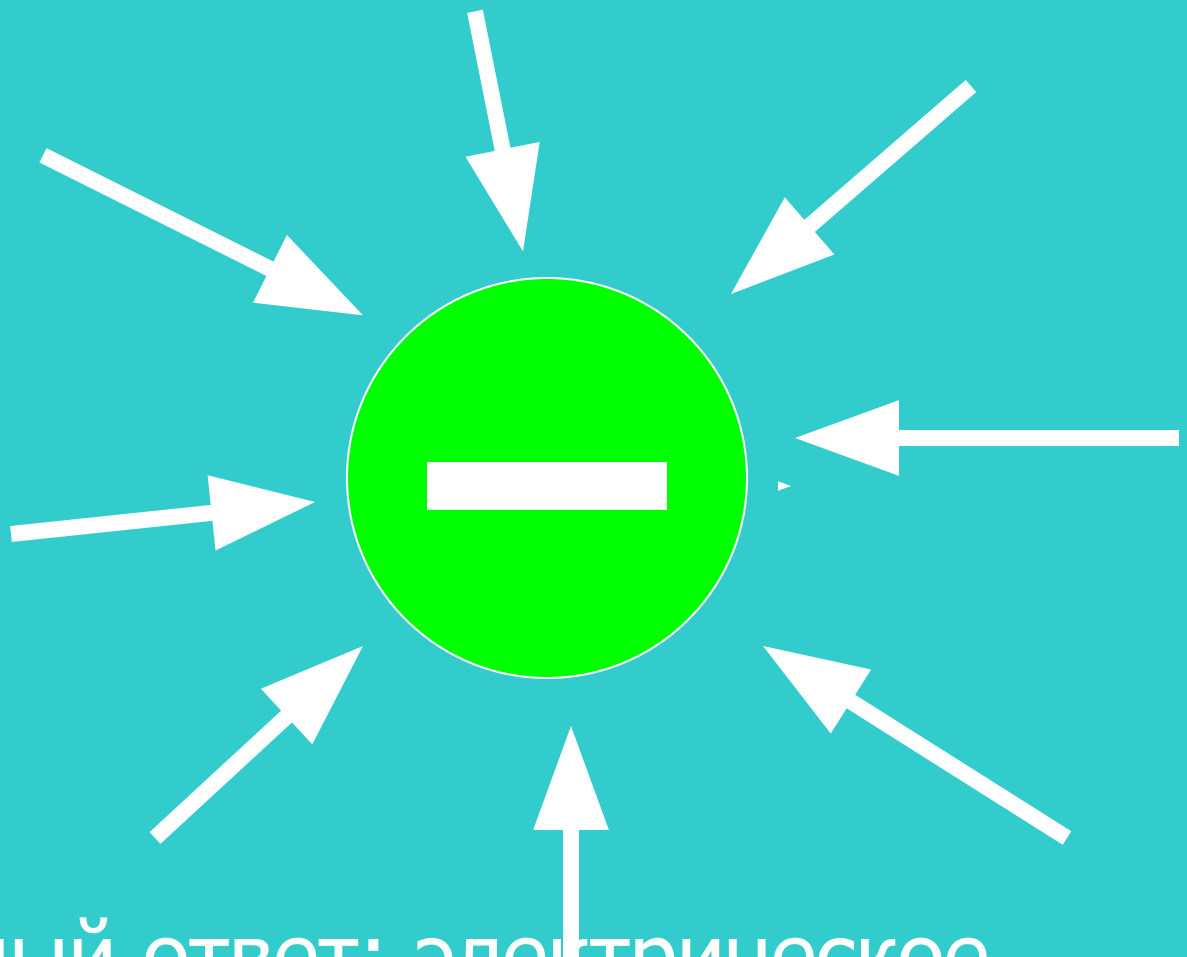

Вокруг неподвижных электрических зарядов существует только..... поле.

Правильный ответ: электрическое

Приложение 6

5.

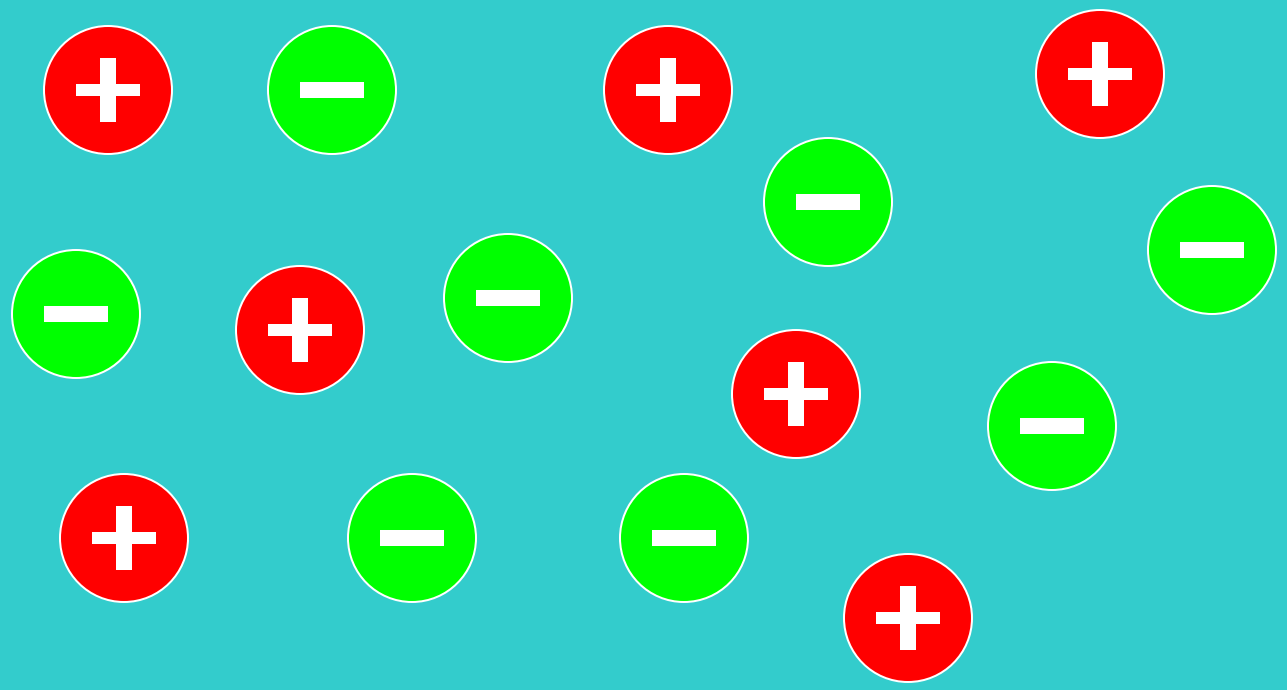

Вокруг движущихся зарядов существует …… поле.

Правильный ответ: магнитное

Приложение 7

6.Как с помощью компаса можно определить ток в проводнике?

Правильный ответ: по вращению стрелки

Приложение 8

7.

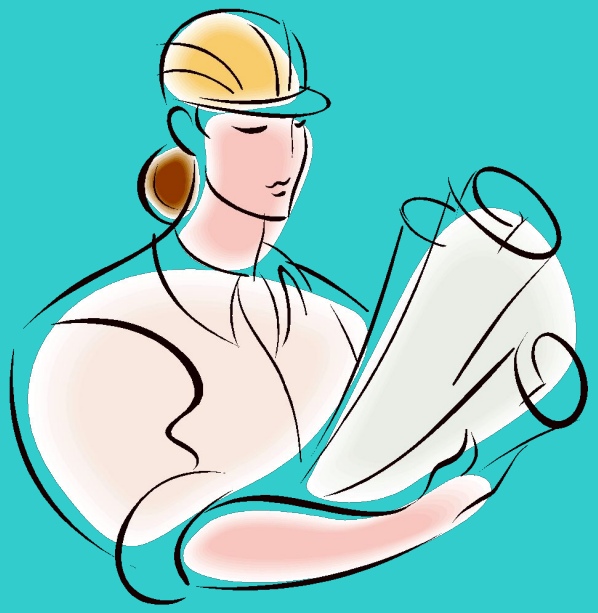

Из каких материалов можно изготовить магнитную стрелку: дерево, фарфор, медь, железо, стекло, сталь.

Правильный ответ: из железа

Приложение 9

8. Южный магнитный полюс притягивается к … полюсу, но отталкивается от … полюса.

Правильный ответ: Северному, Южного.

Приложение 10

9. Особый вид материи, отличающийся от вещества и существующий вокруг намагниченных тел называется …. полем.

Правильный ответ: магнитным

Приложение 11

План восхождения

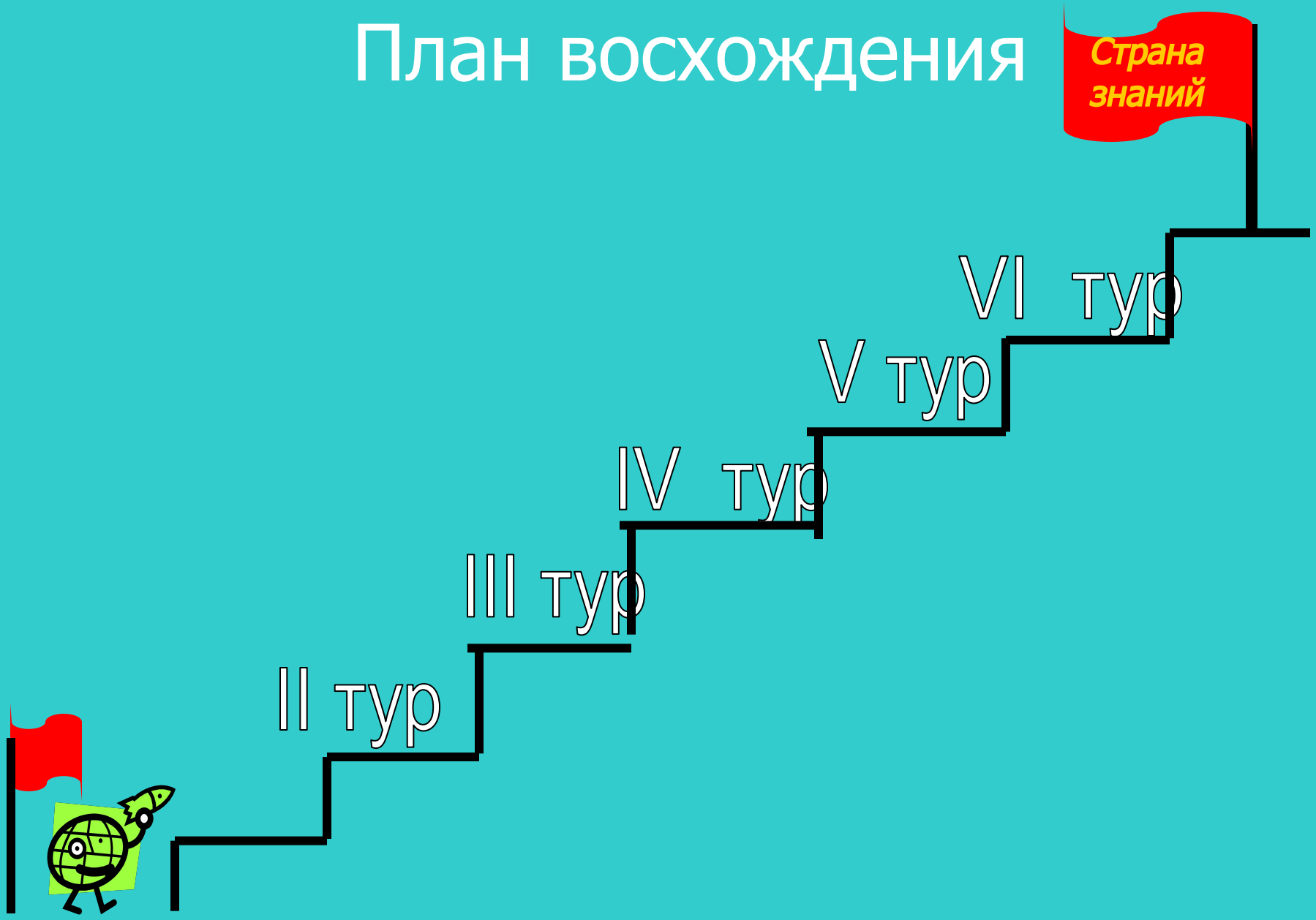

II тур «Поиск»

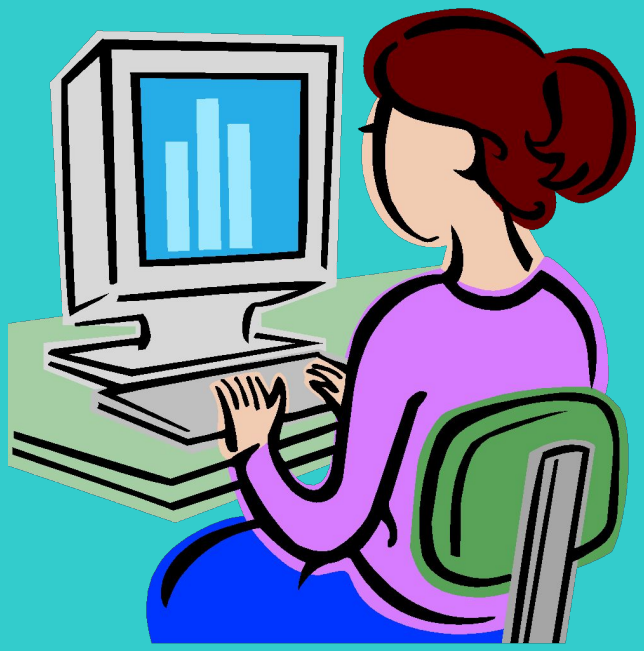

Приложение 12

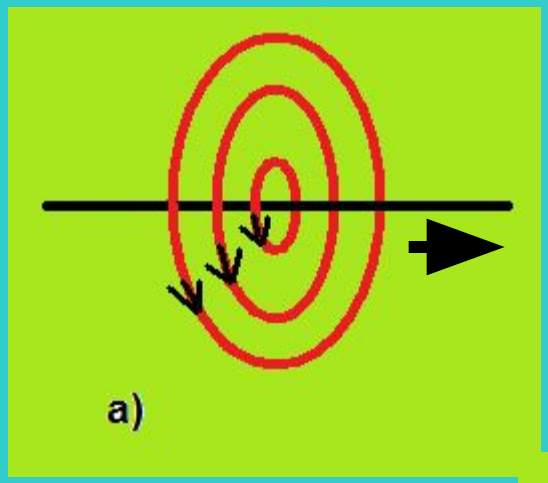

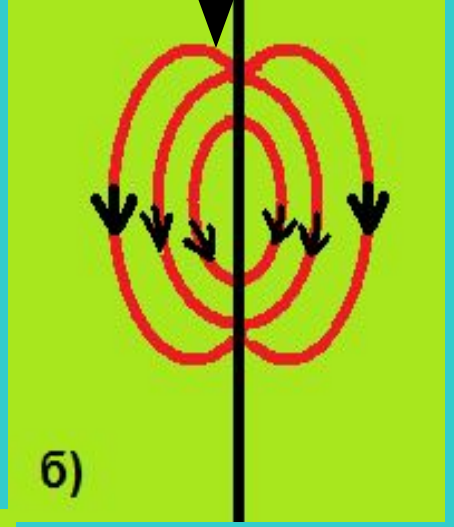

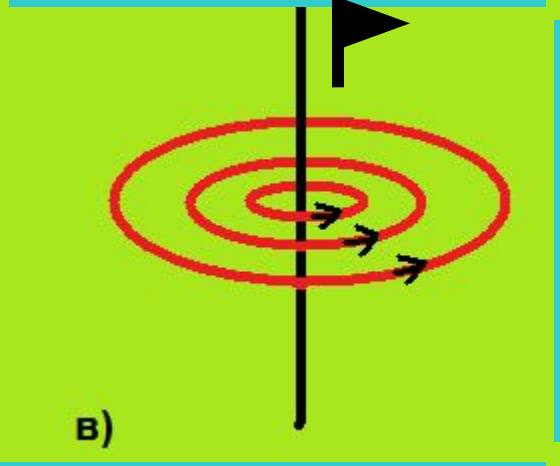

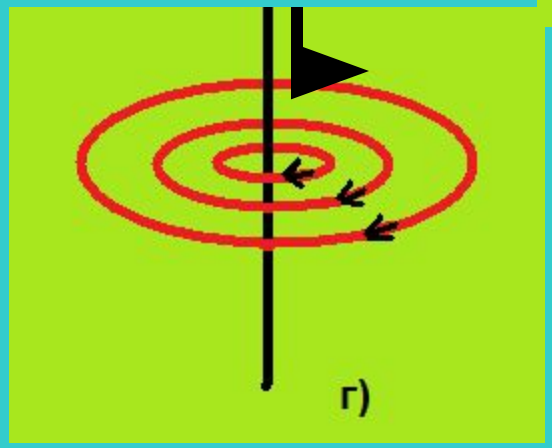

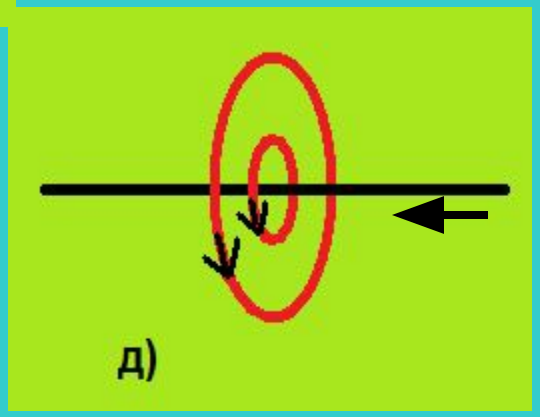

Приложение 13

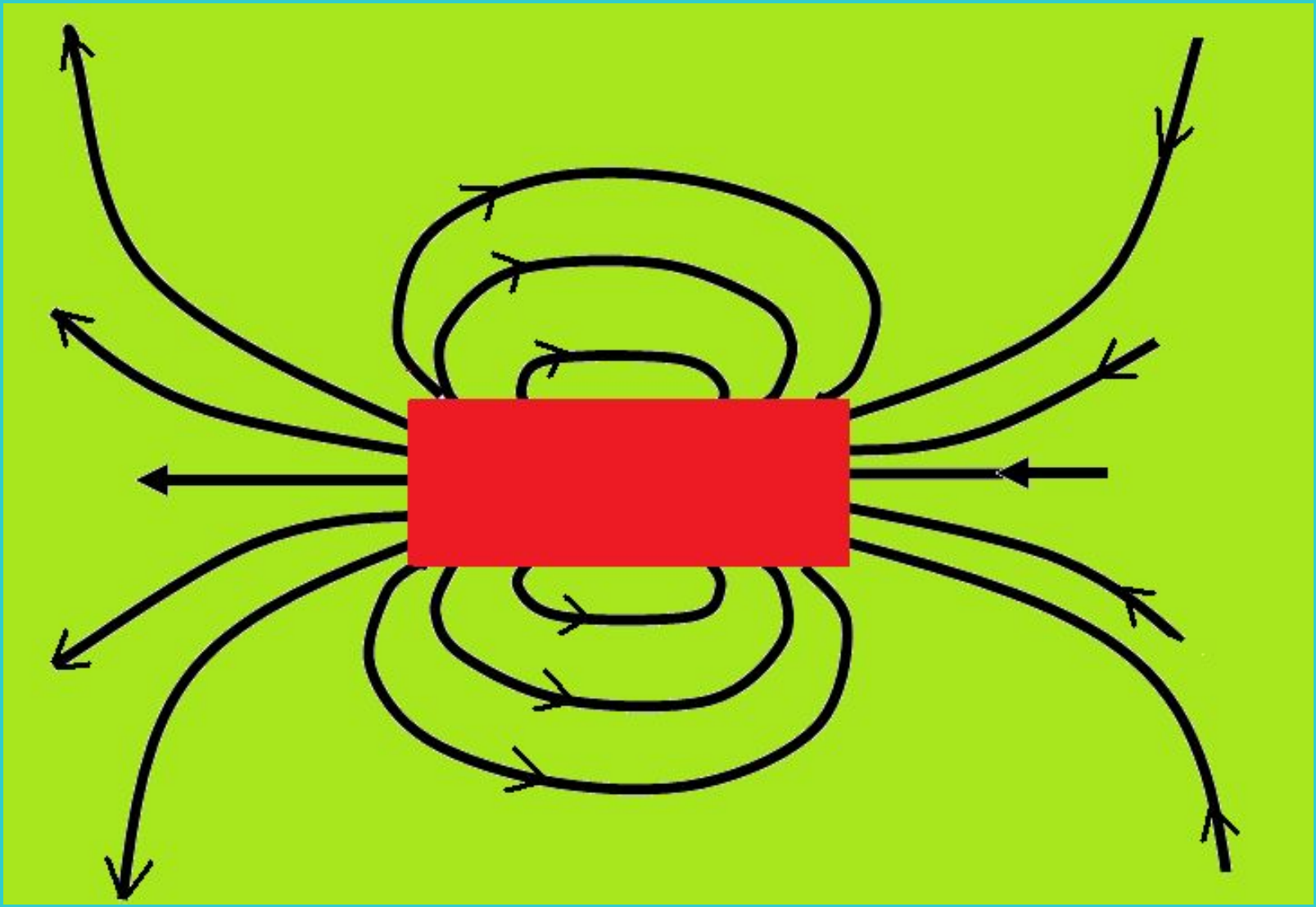

Приложение 14

План восхождения

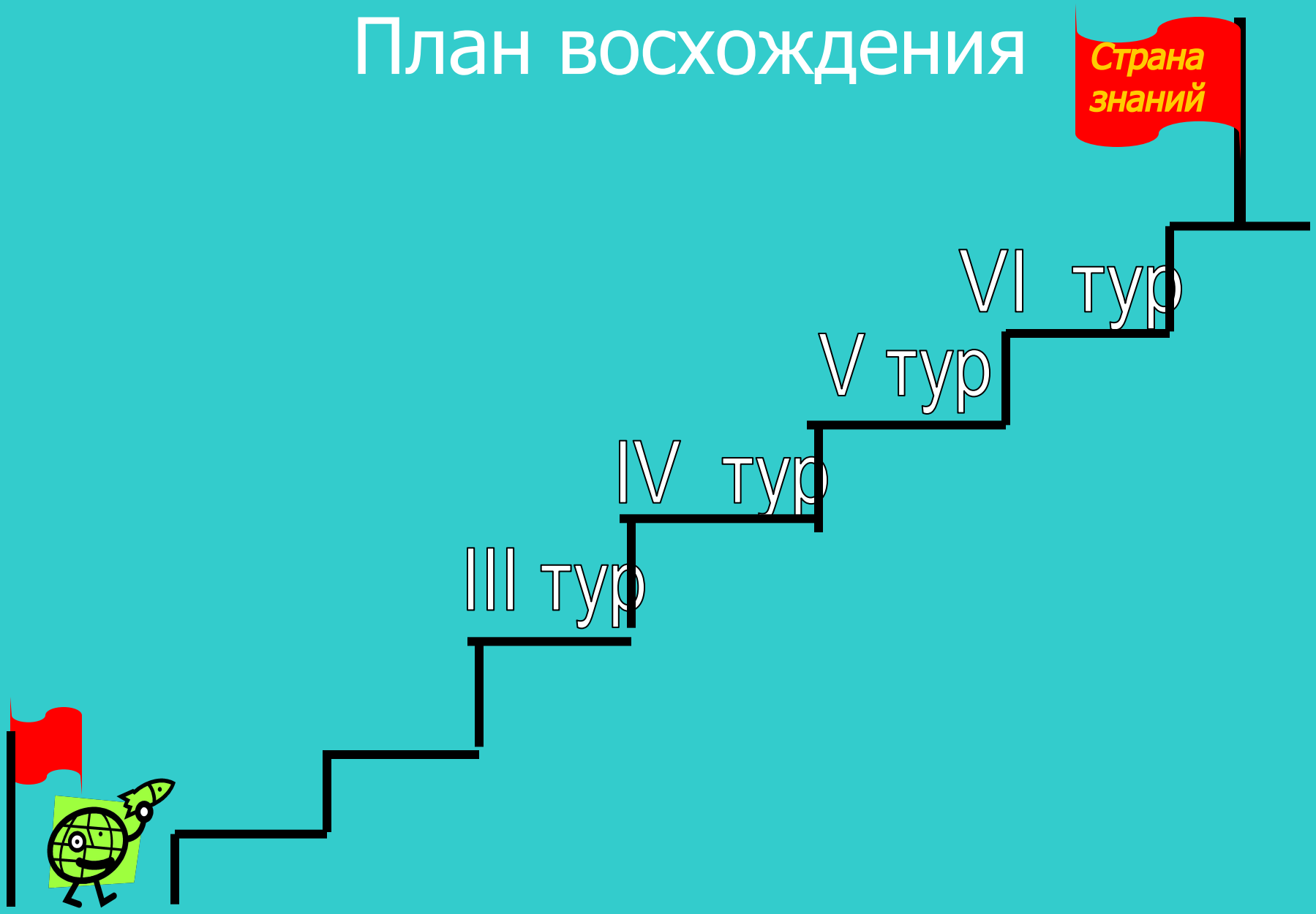

III тур «Самый быстрый»

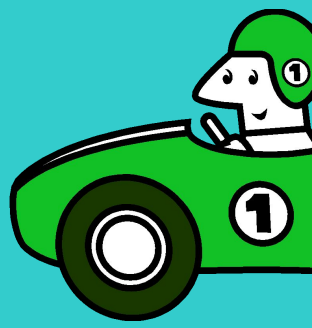

Приложение 15

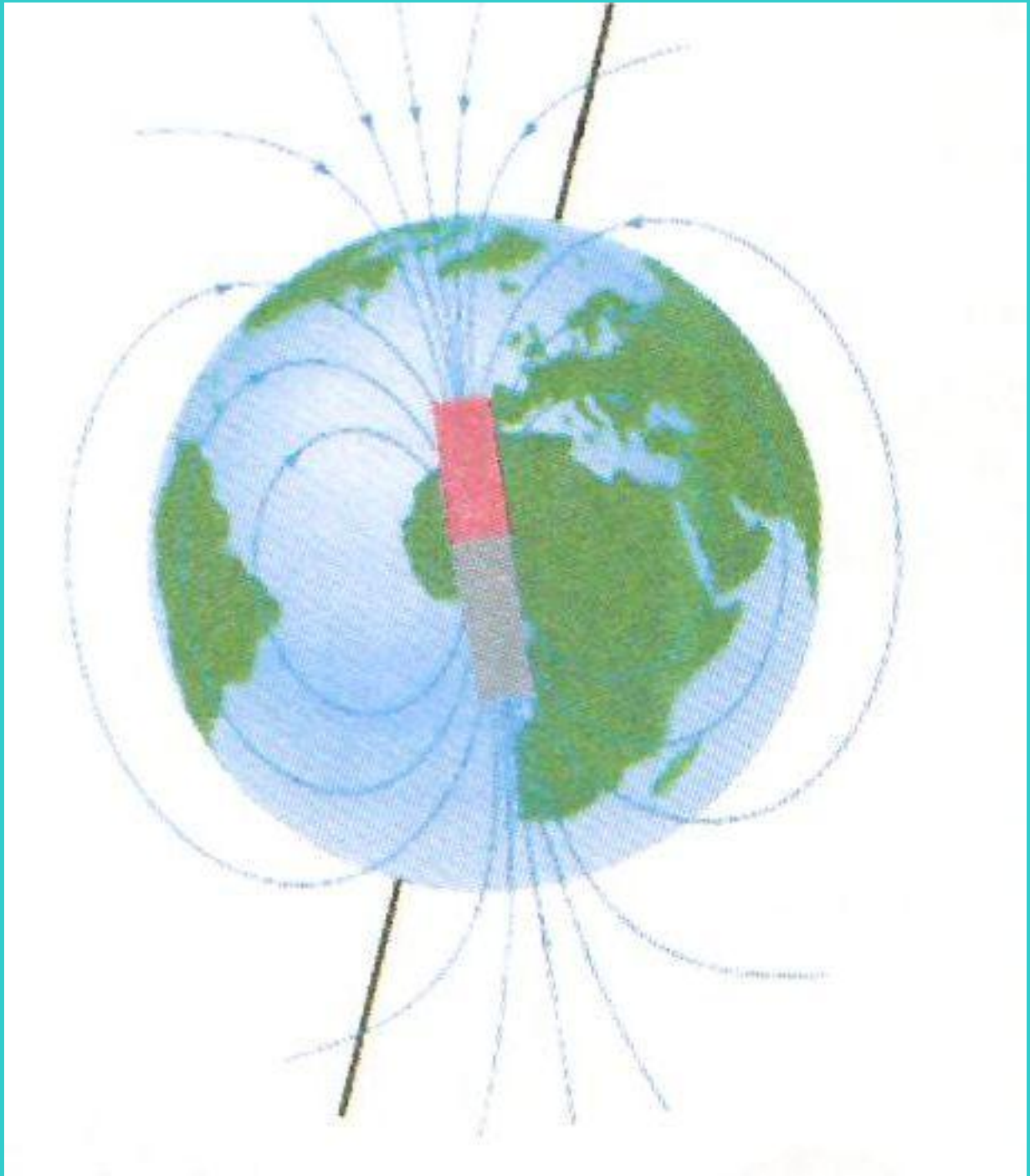

Приложение16

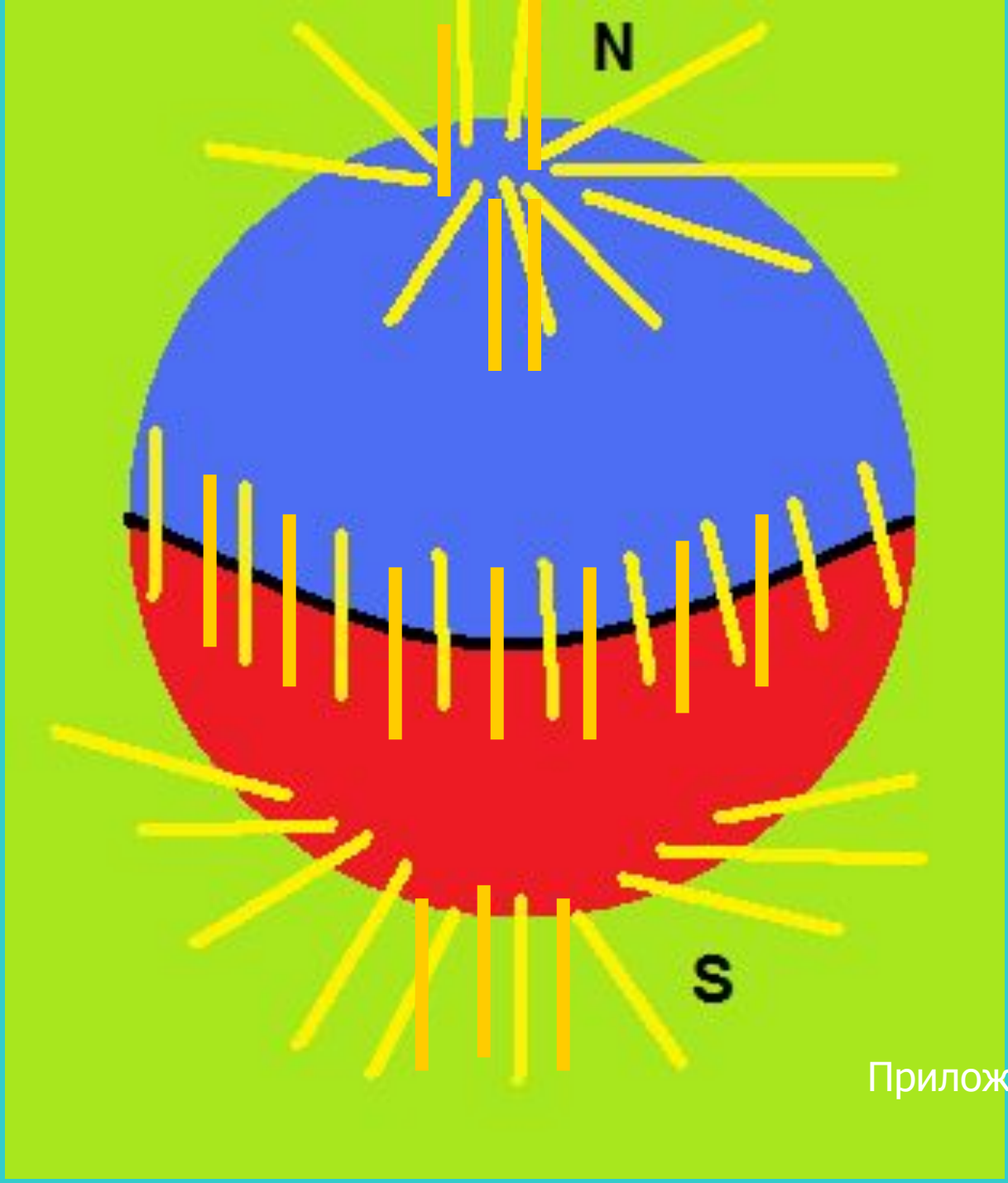

Приложение 17

виток+деталь+
+эрг+лес

Букву С не использовать

Правильный ответ: Электродвигатель

Приложение 18

План восхождения

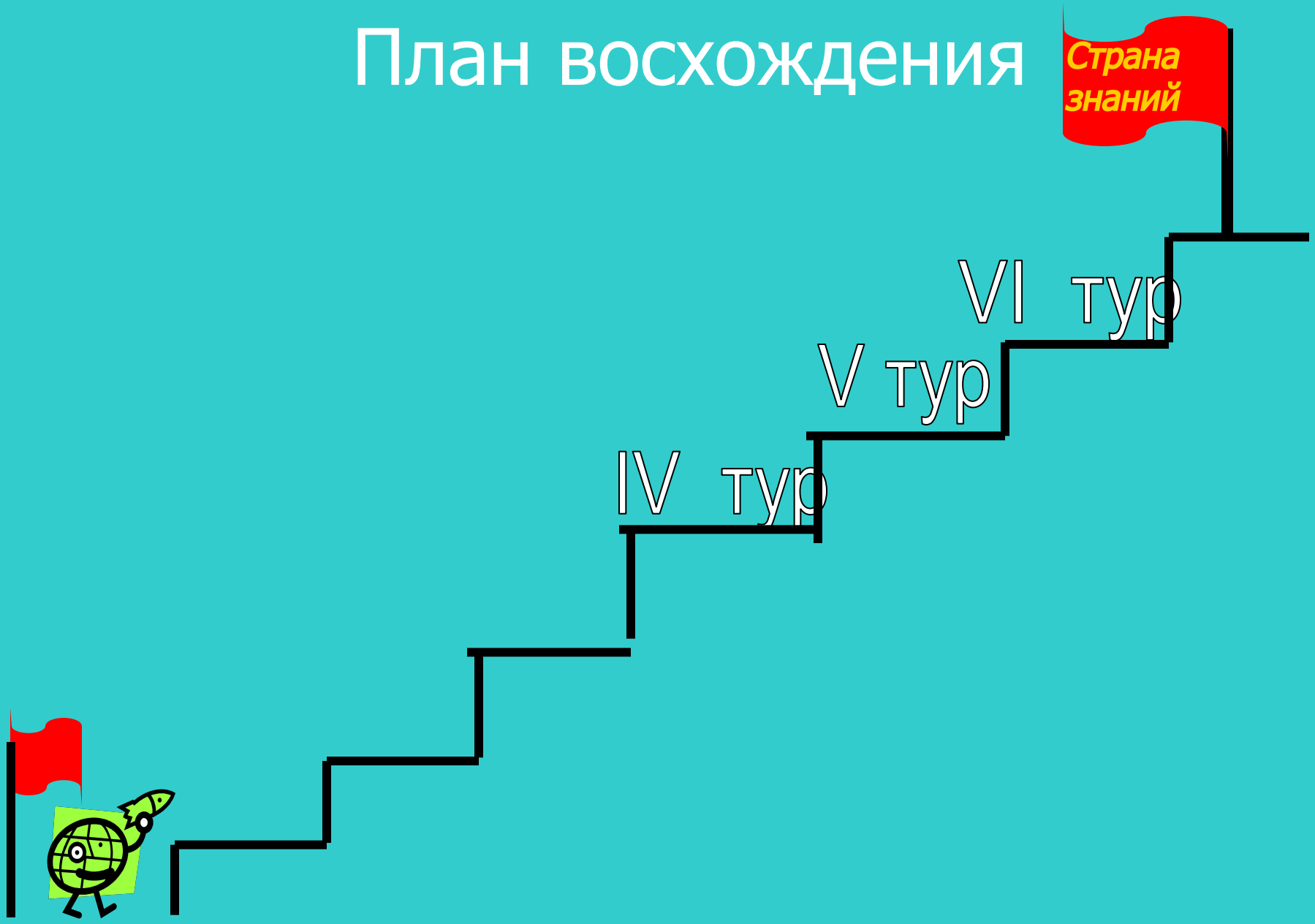

IV тур «Конкурс капитанов»

Приложение 19

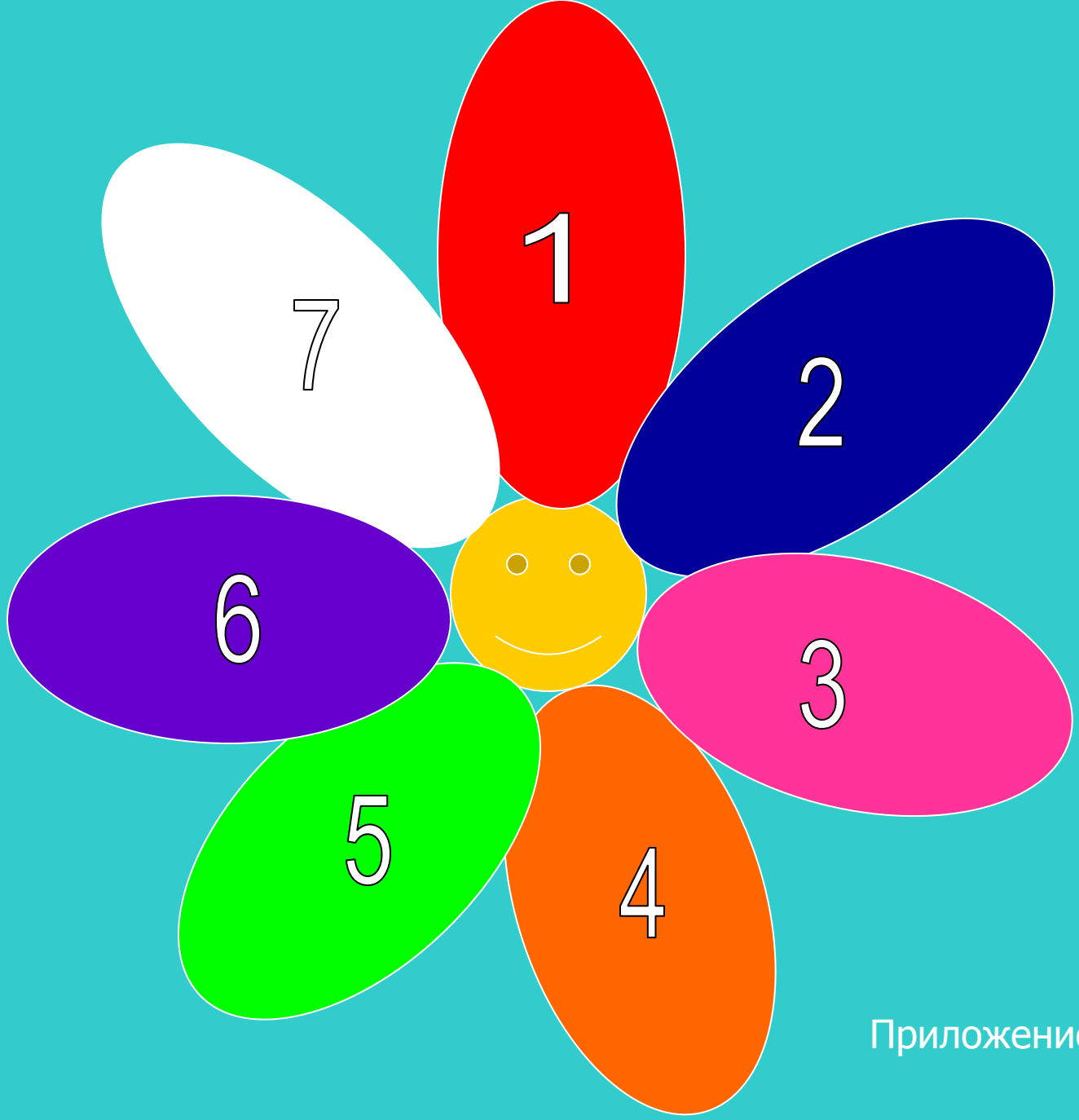

Приложение 20

План восхождения

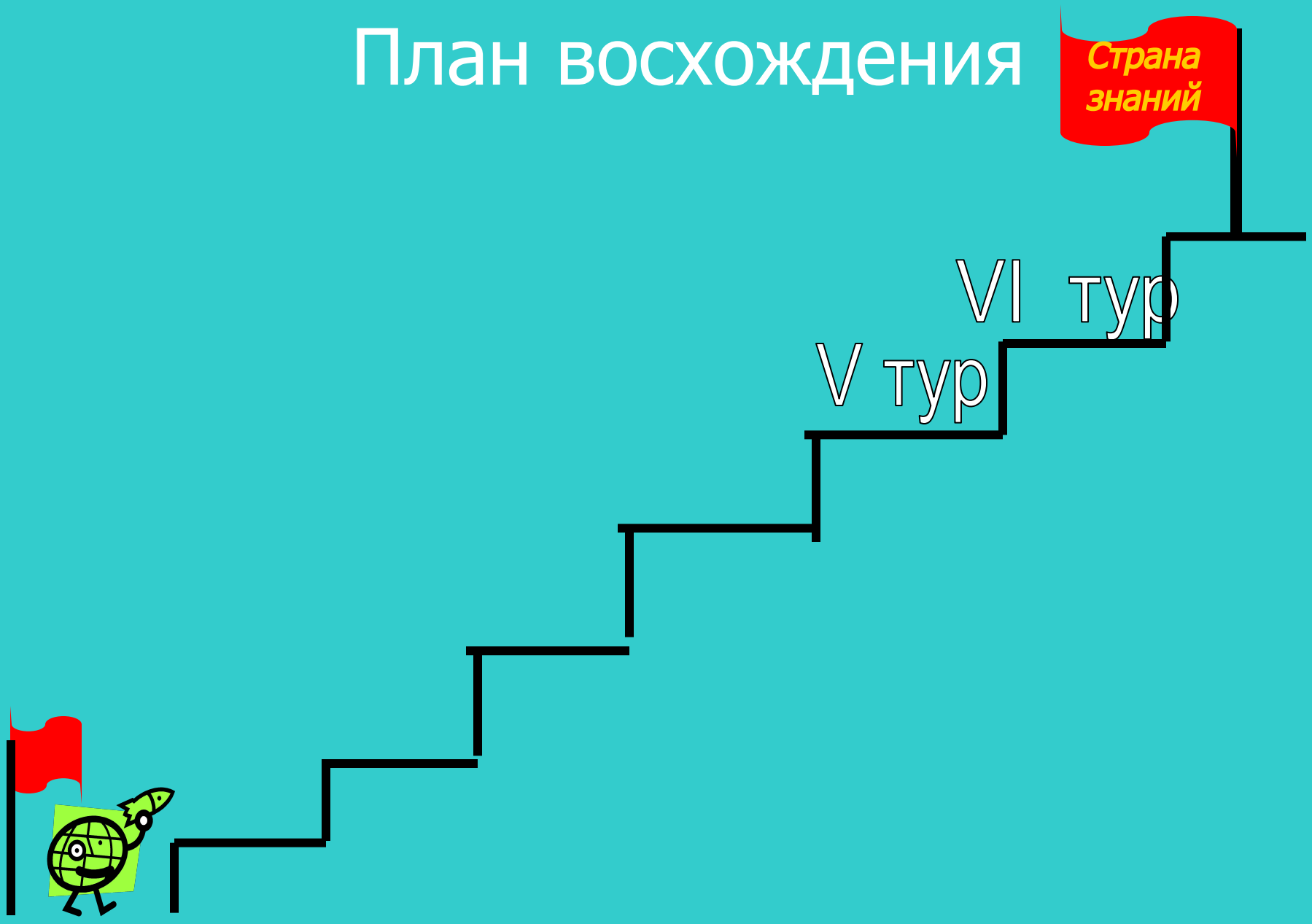

V тур «Преодолей препятствия»

Приложение 21

1. Катушка с током имеет магнитные полюсы, что необходимо сделать, чтобы изменить их полярность?
2. Имеется электромагнит через который проходит небольшой ток. Как, не увеличивая ток, сделать электромагнит более сильным?

Приложение 22

3. Существуют различные по мощности электромагниты. Электромагниты с помощью которых поднимают машины, металлолом и др. имеют большую мощность, а в медицине используют очень слабые электромагниты. Объясните каким образом можно достичь различия в их мощностях?

Приложение 23

4.

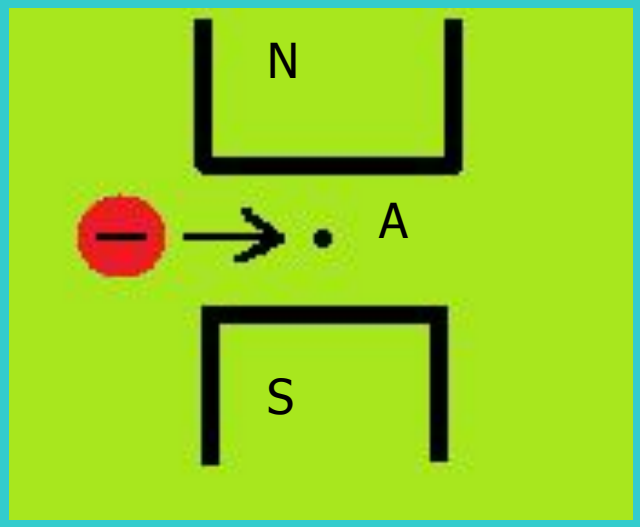

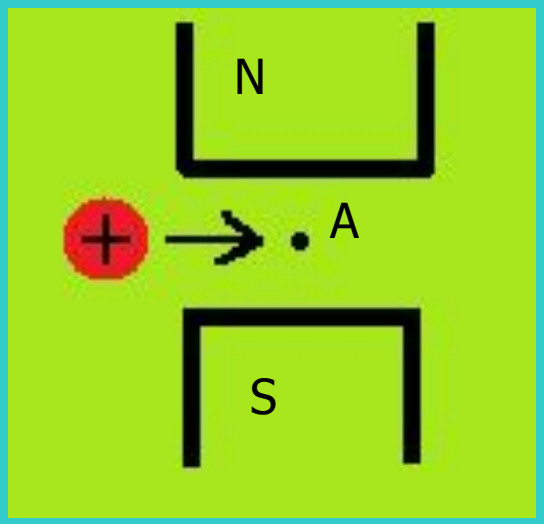

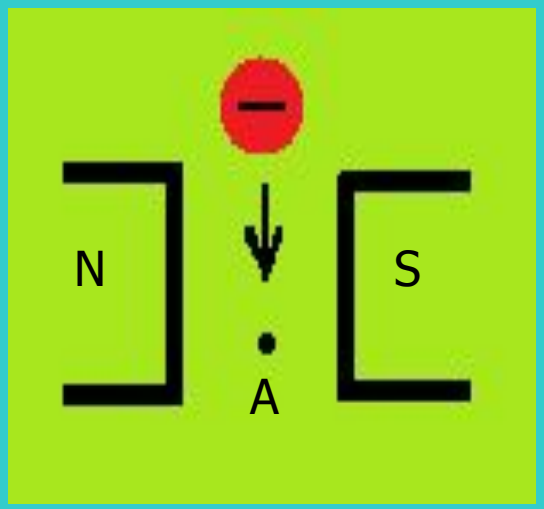

В пространстве между полюсами магнита влетает

ЭЛЕКТРОН ПРОТОН

Как направлена сила , действующая на частицу со стороны магнитного поля в точке А?

Приложение 24

5. К одному и тому же полюсу магнитной стрелки поднести стальной стержень поочерёдно разными концами , стрелка в обоих случаях отталкивается , объясните это явление.

6 .Прямолинейный проводник с током I расположен на оси кругового тока I_1 .

Найти силу взаимодействия этих двух токов.

7. Как известно два параллельных проводника с током одинакового направления притягиваются. Почему же два параллельных пучка электронных лучей одинакового направления отталкиваются, ведь эти лучи тоже являются током?

Приложение 25

План восхождения

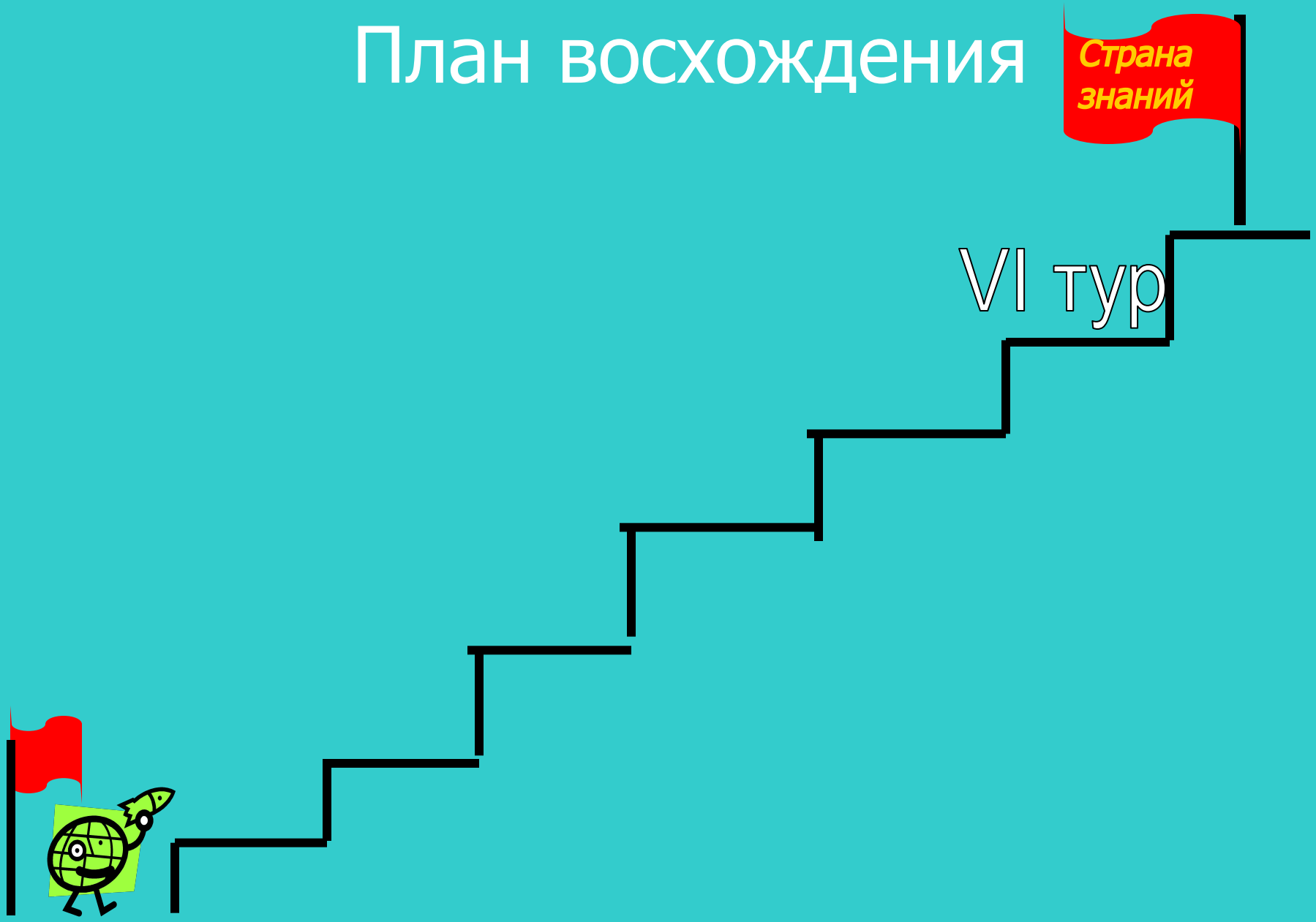

VI тур
« Найди дорогу»

Приложение 26

4	6	2	8	8	6	6

3	1	2	1	2	4	3

1	2		4	6	2	4

Приложение 28

м	о	л	о	д	ц	ы

с	п	а	с	и	б	о

з	а		у	р	о	к

Приложение 28

План восхождения

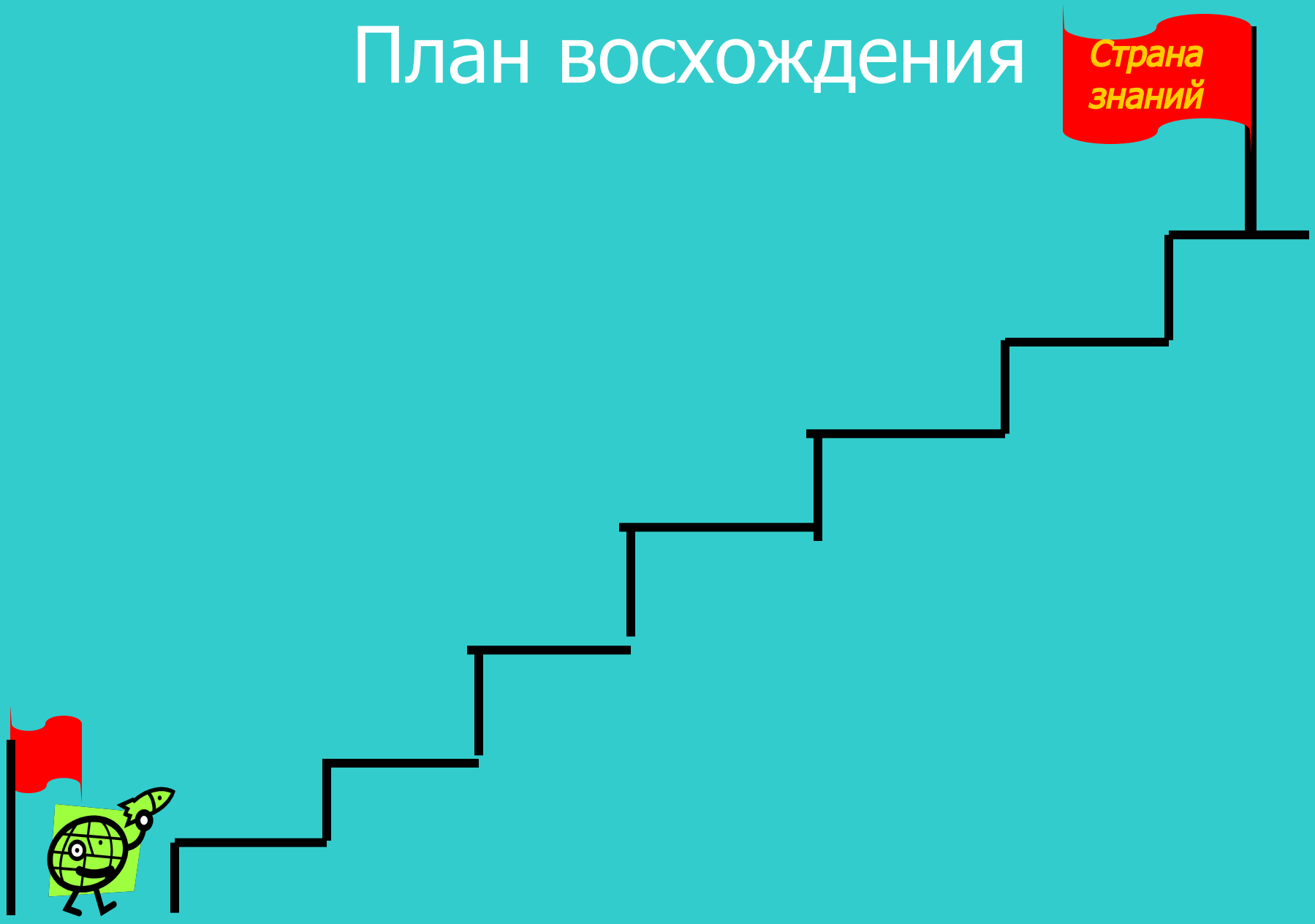

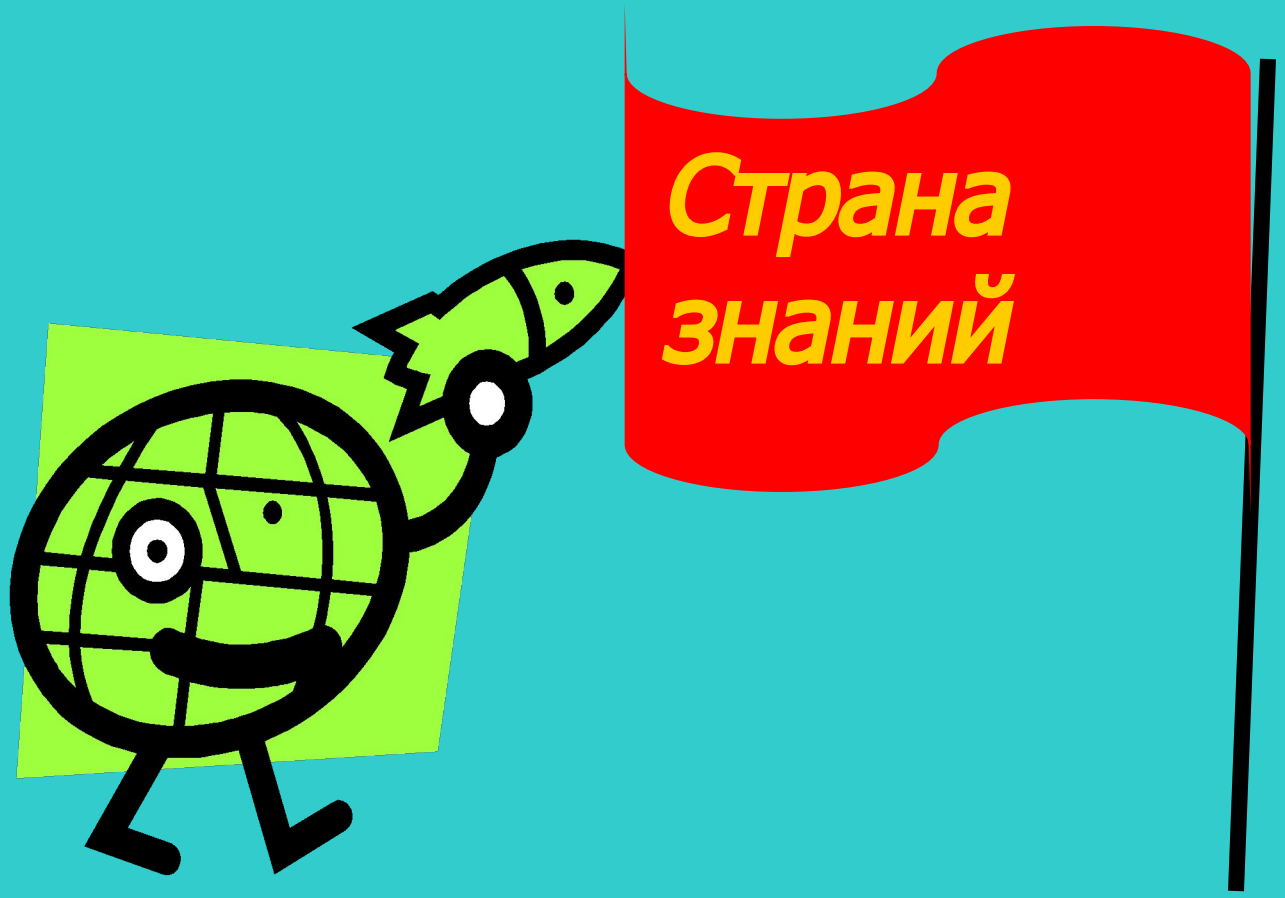
Страна
знаний

Литература

- Физические викторины. Б.Ф.Билимович 1977
- Как подготовить и провести открытый урок М.М. Поташник, М.В. Левит 2003.
- Мир физики в художественной литературе С.А. Тихомиров, И.А. Богородицкая 1988
- Урок физики в современной школе Э.М.Браверман 1993
- Дидактический материал по физике в 7-8 классах Н.А. Радина 1991

1. Что называют электромагнитом ?

2. Полюса магнита – это …… .

3. Какие линии называют магнитными силовыми линиями?

4. Сформулируйте первое правило правой руки.

5. Сформулируйте второе правило правой руки.

6. Сформулируйте правило левой руки.

7. Что называется электромагнитной индукцией?