Физика 7 класс

Урок « Механическое движение»

Автор: Горелова Ирина Владимировна

Новопетровская СОШ

pptcloud.r

Механическое движение

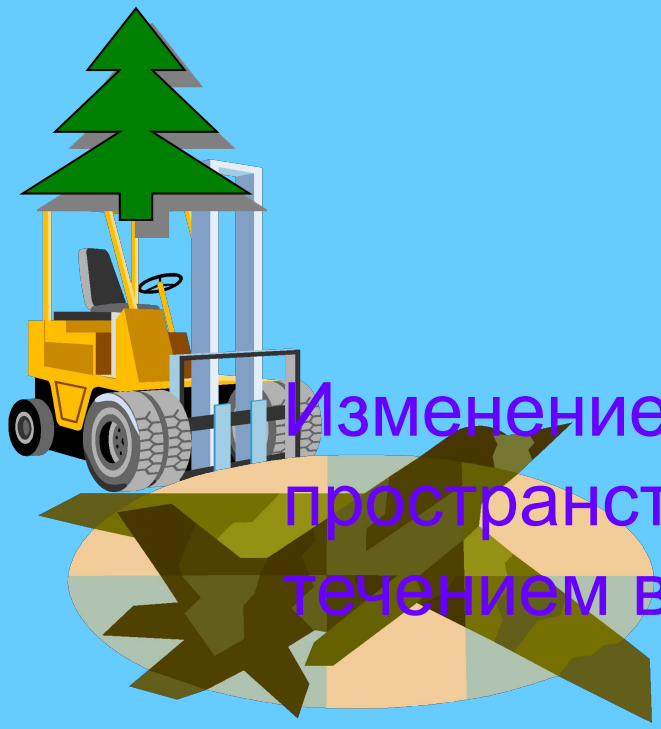

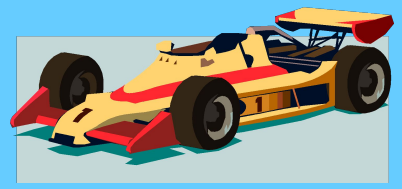

Изменение положения тела в пространстве, относительно других тел с течением времени

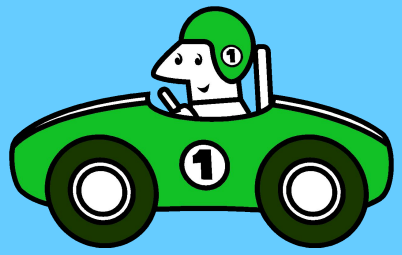

Траектория движения

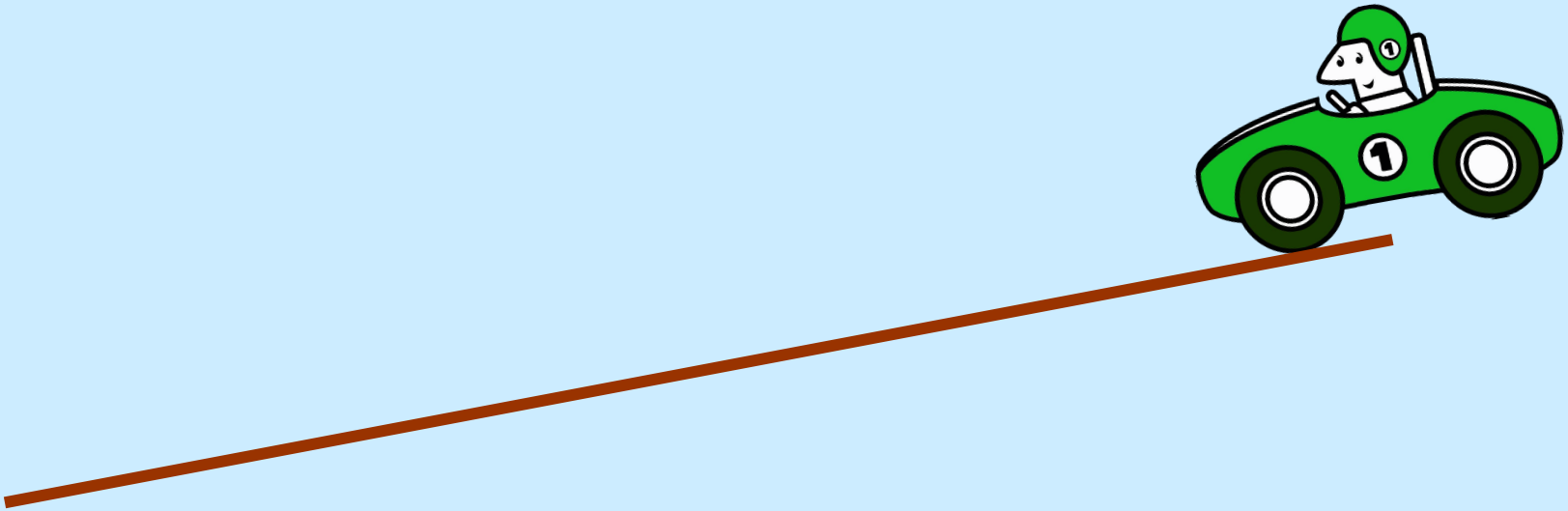

Линия по которой движется тело

Путь- длина траектории

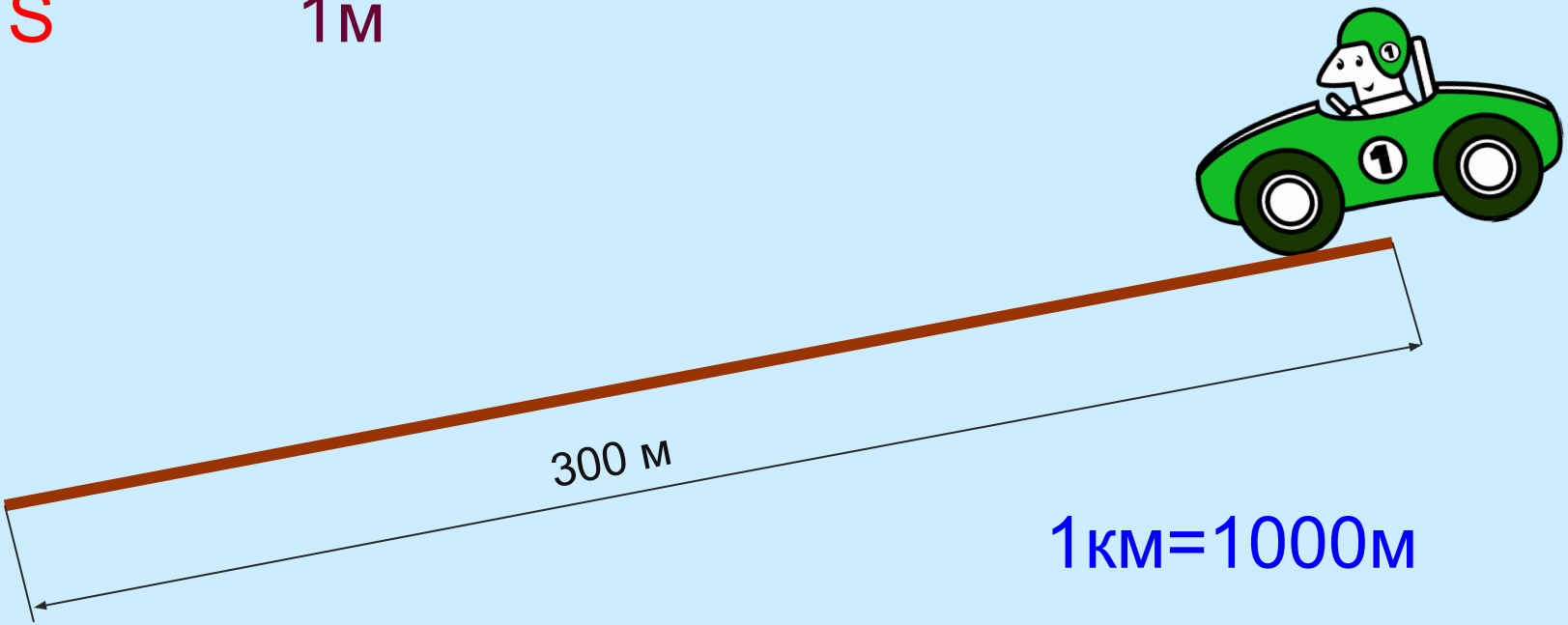

S 1м

1км=1000м

1дм=0,1м

1см=0,01м

1мм=0,001м

Траектория

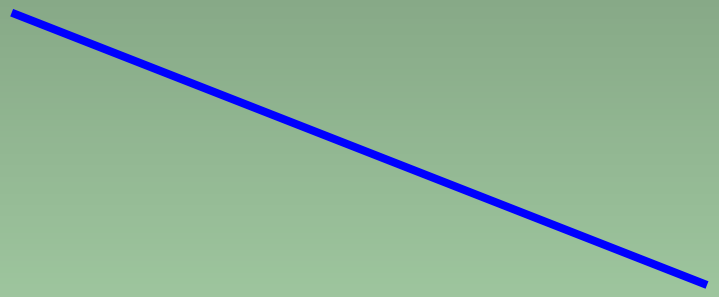

- Прямая линия

Прямолинейное движение

(лифт)

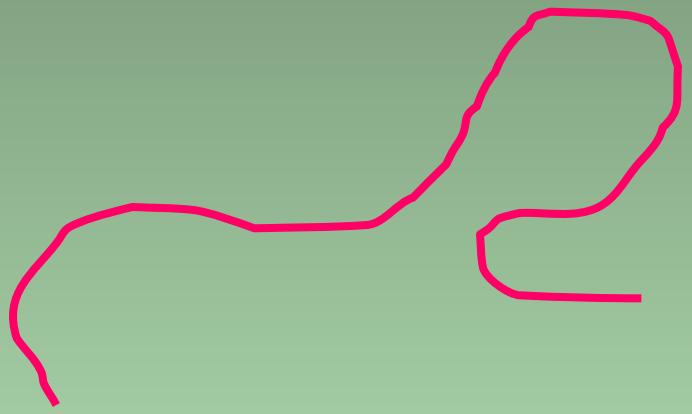

- Кривая линия

Криволинейное движение

(лыжник по трассе)

Форма траектории зависит от выбора системы отсчета

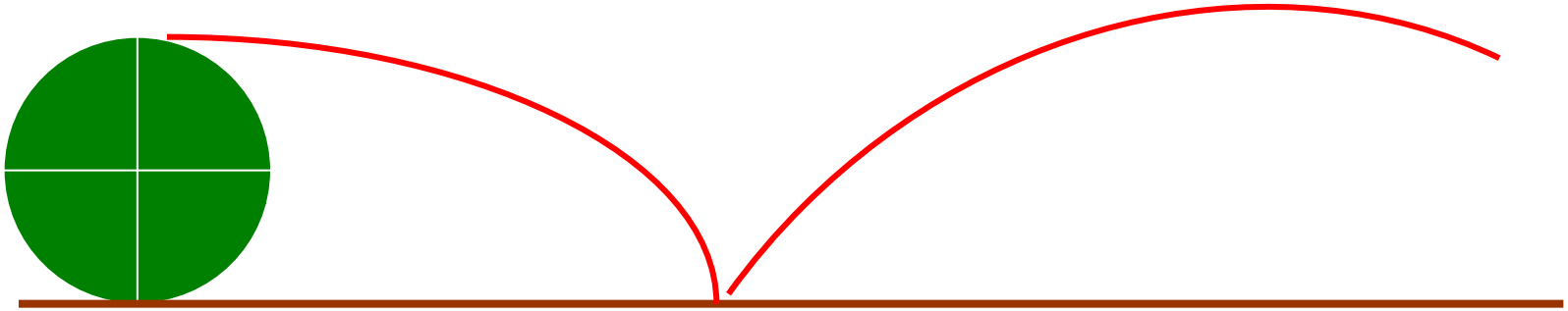

Для человека стоящего на Земле траектория точки обода колеса представляет собой циклоиду.

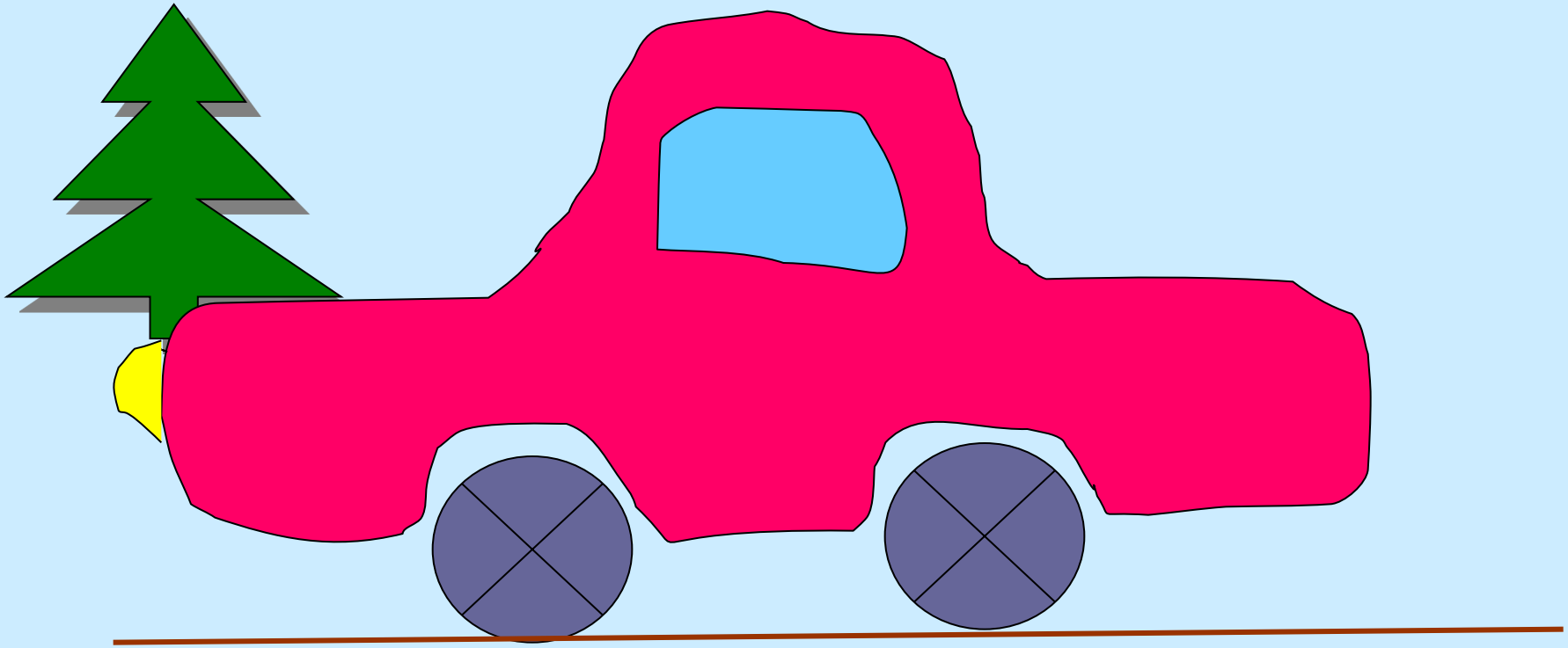

Для человека, сидящего в автомобиле, точка обода колеса будет описывать окружность

Выберите правильный ответ.

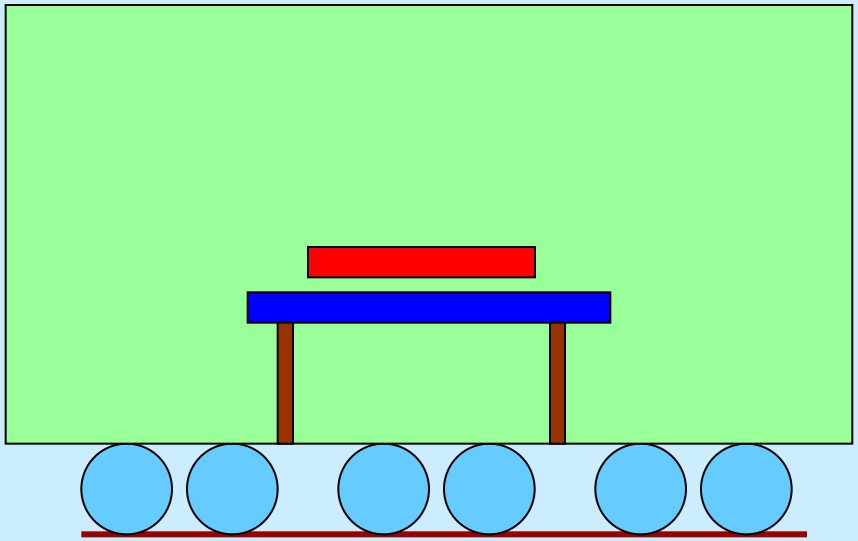

На столике в вагоне движущегося поезда лежит книга. Относительно каких тел книга находится в покое?

1. Рельсов
2. Столика
3. Колеса вагона

Как называют линию, которую описывает тело при своем движении?

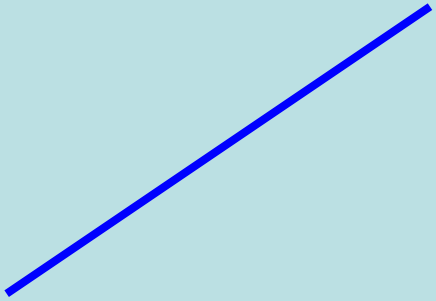

- 1 Пройденный путь
- 2 Прямая линия
- 3 Траектория

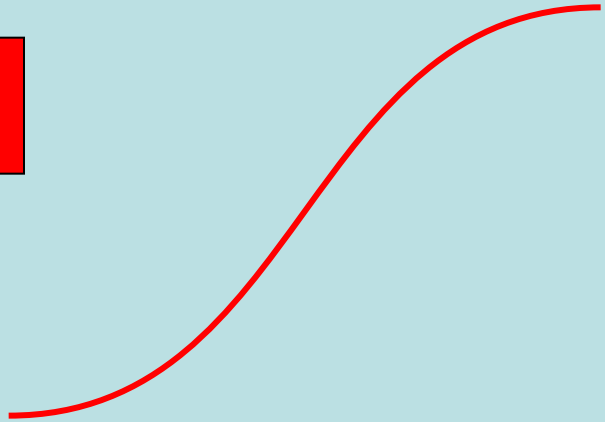

Какие тела движутся по криволинейной траектории?

- 1. Конец минутной стрелки часов
- 2 Выпущенный из рук камень
- 3 Кабина лифта