«Механическое движение»

№ § вопрос	
1 13 Механическое	Изменение положения тела относительно других тел с течением времени.
	Линия, вдоль которой движется тело.
	Длина траектории.
движение –	*Движение можно рассматривать только по отношению к другому телу.
2 13 траектория –	*Относительно разных тел скорость траектория путь могут быть различны
3 13 путь –	
движение 4 13	

Выразите в системе СИ

15 см =
2 км =
40 мм =
5 см =
35 км =
2 мм =

2 мин =
10 мин =
20 мин =
0,5 мин =
1 час =
0,5 часа =
2 часа =

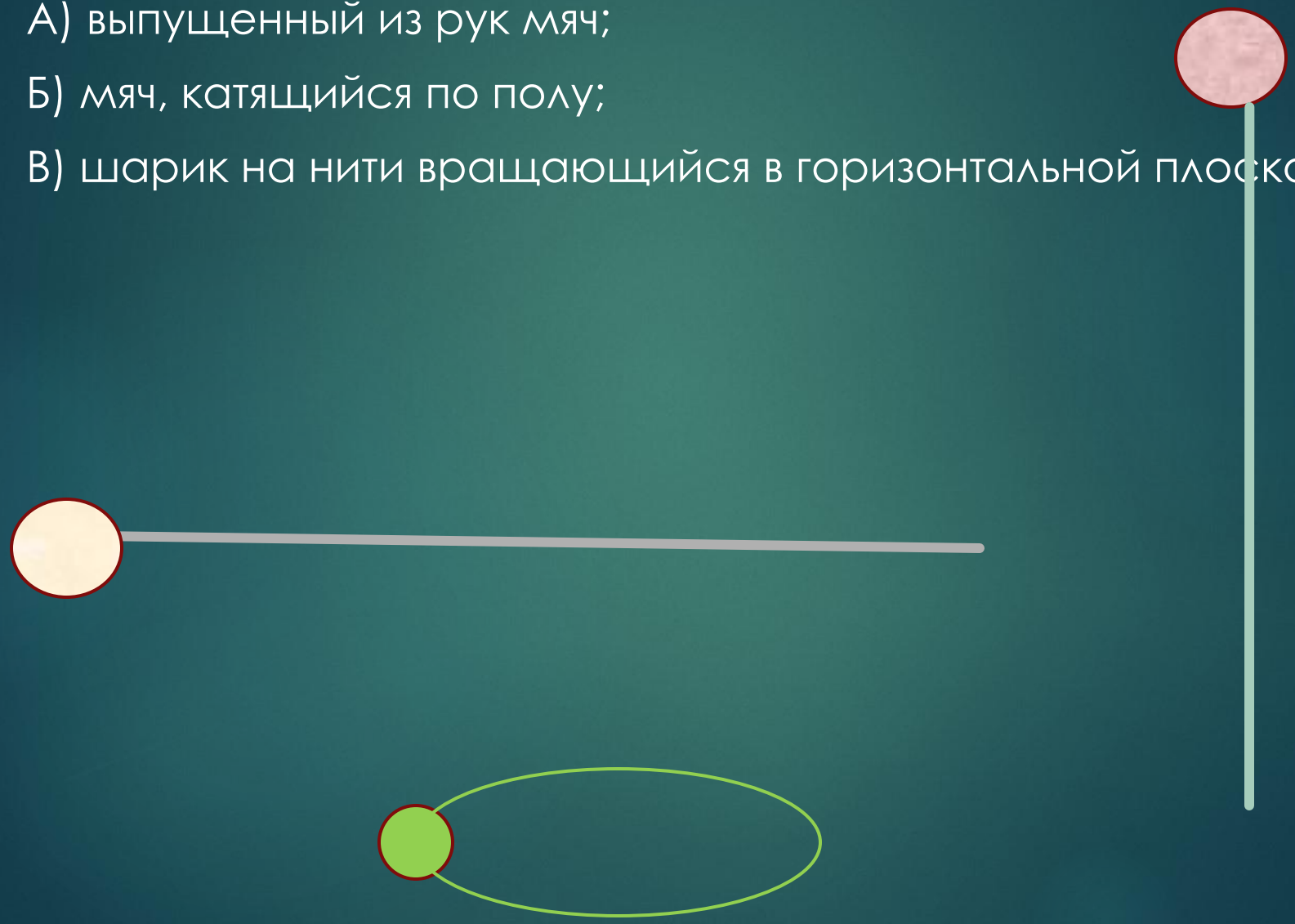

Нарисуйте траекторию по которой движется:

А) выпущенный из рук мяч;

Б) мяч, катящийся по полу;

В) шарик на нити вращающийся в горизонтальной плоскости.

Дома:
§ 13
Задание 4

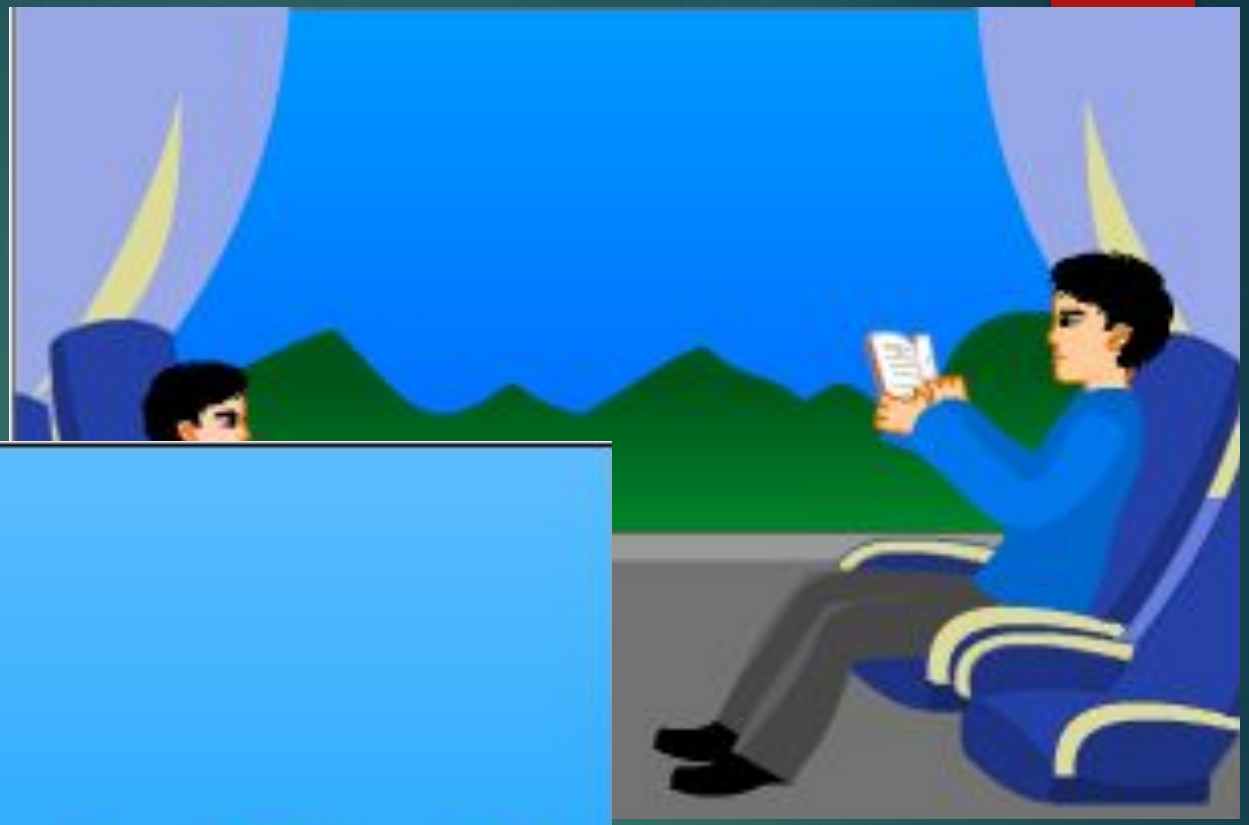

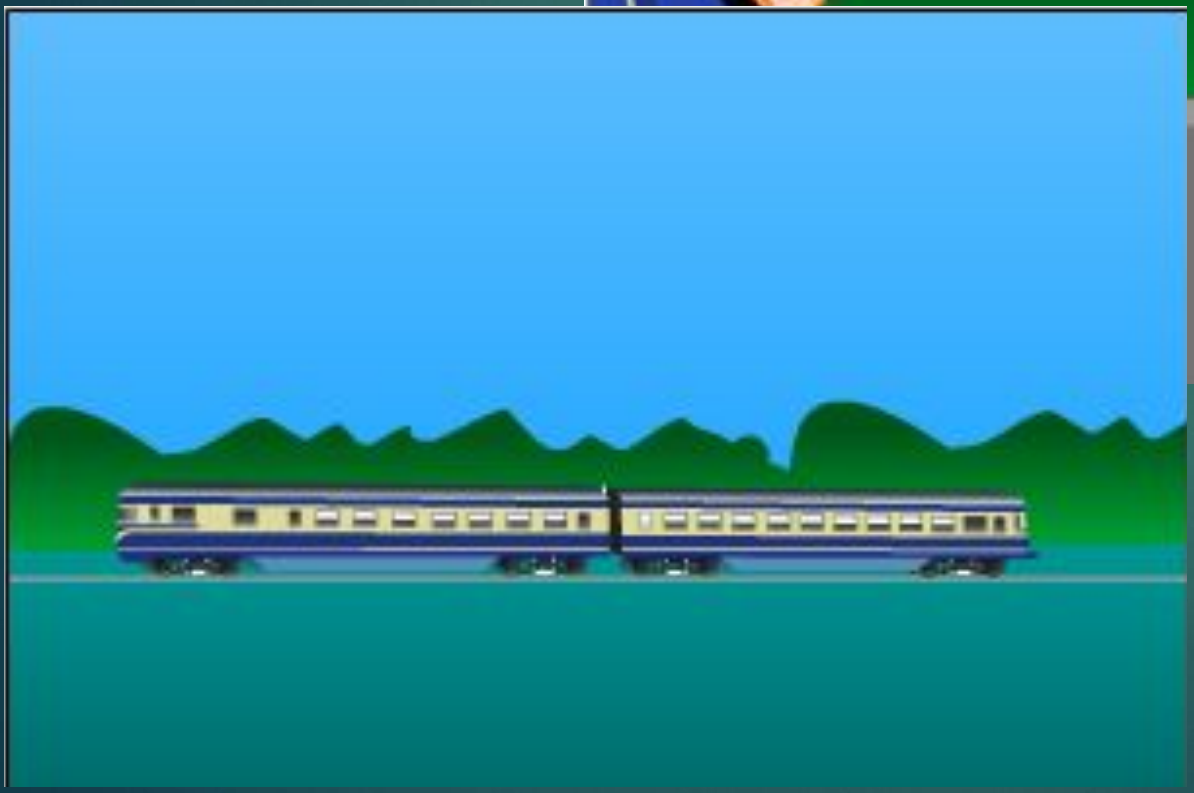

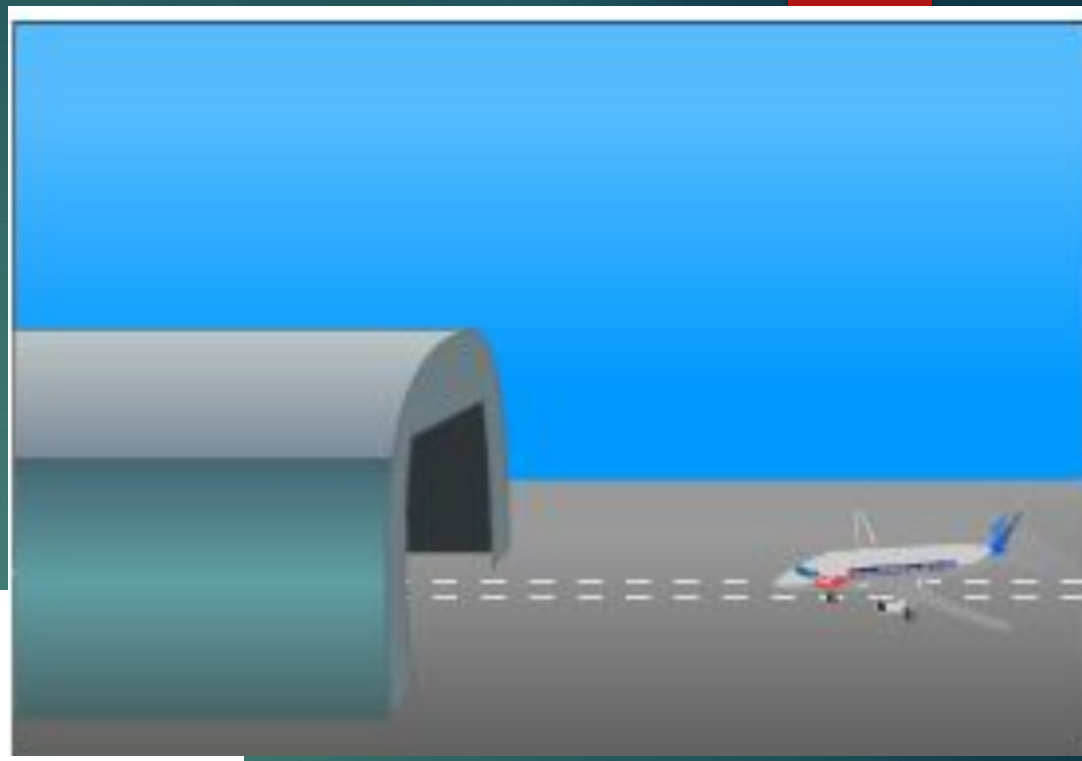

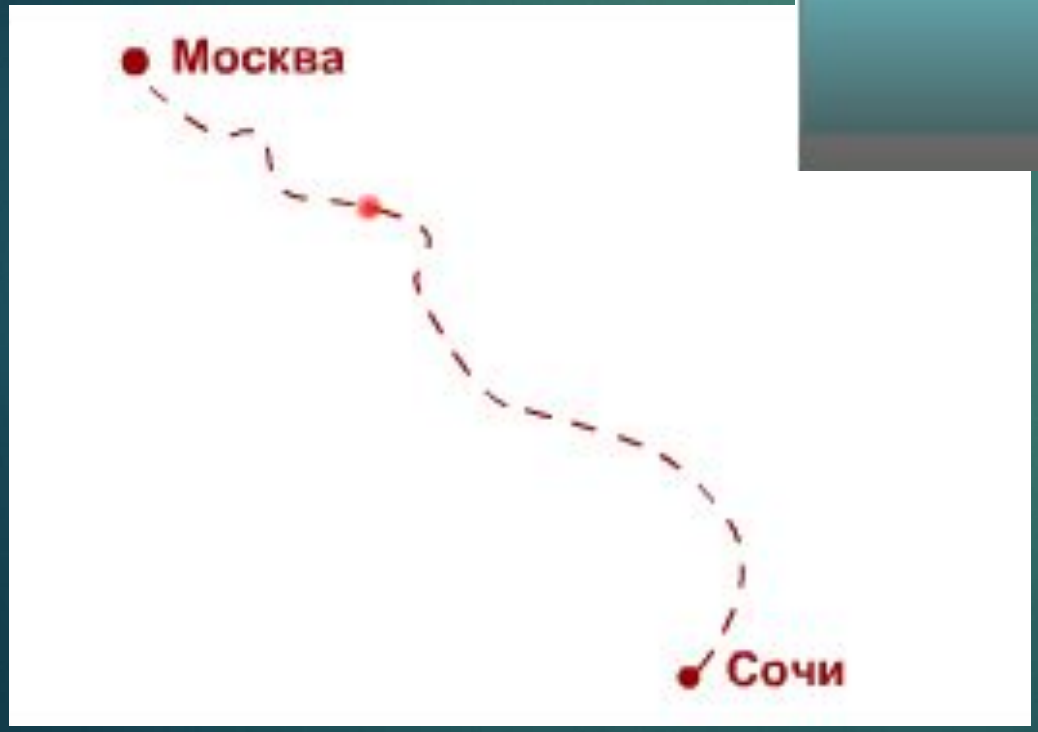

(стр.32)

Москва
Сочи

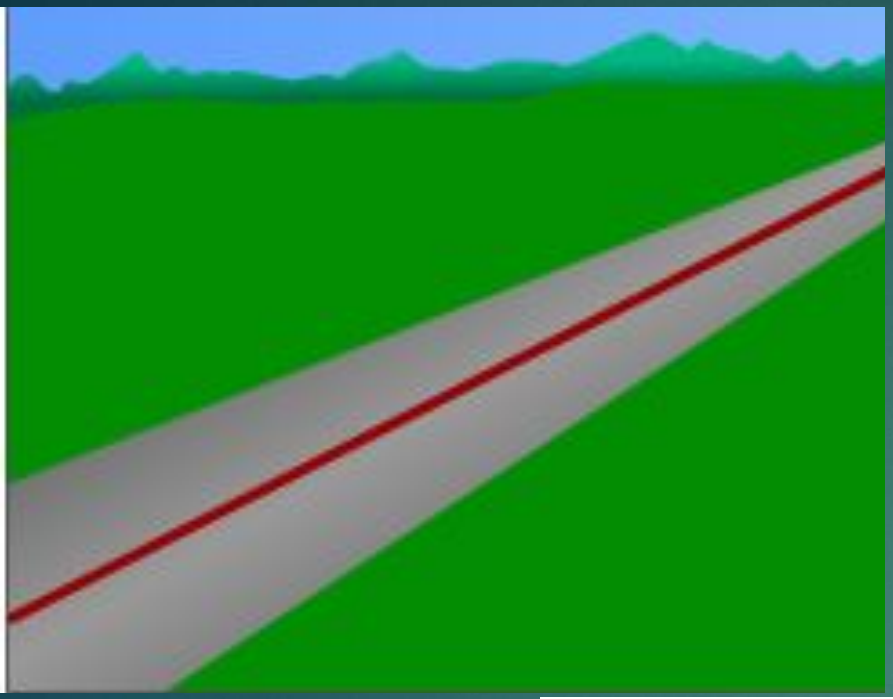

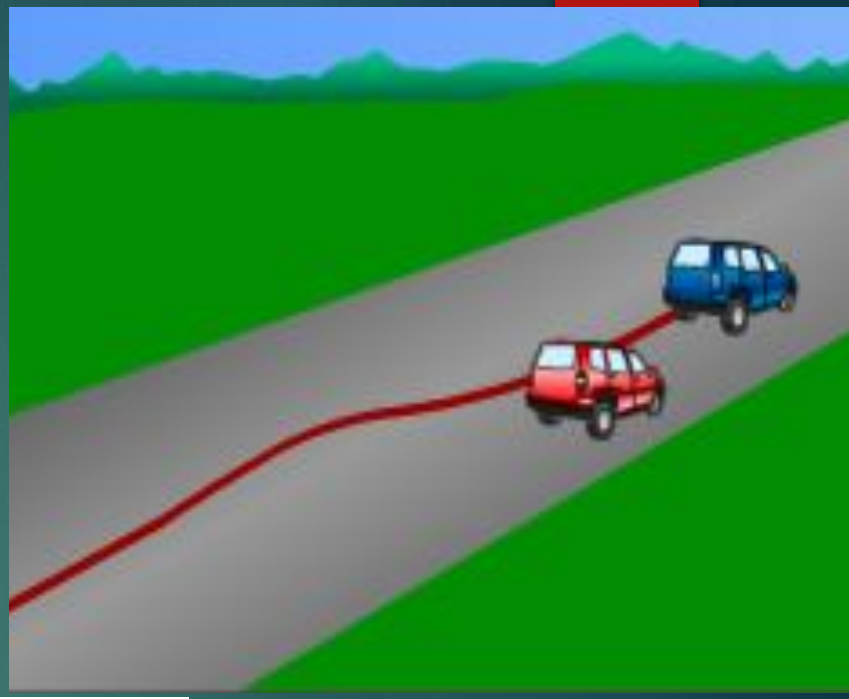

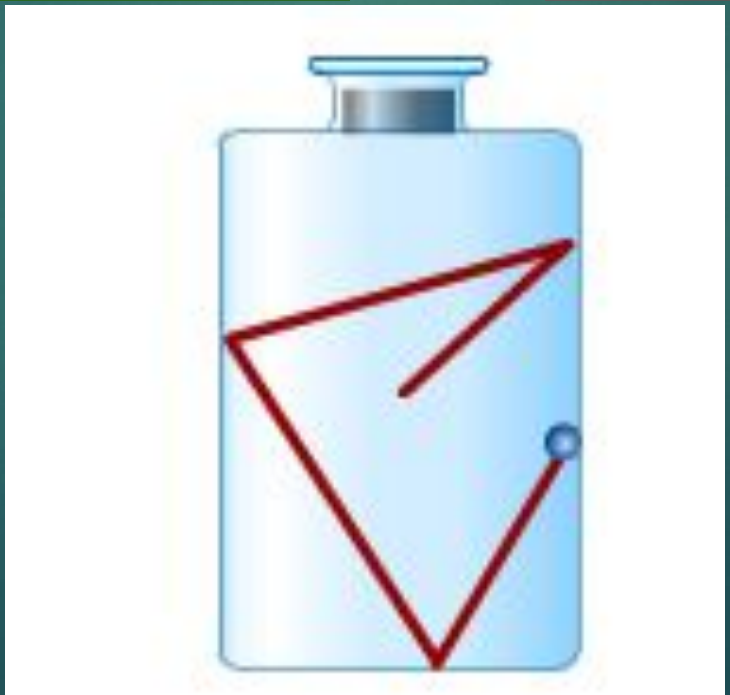

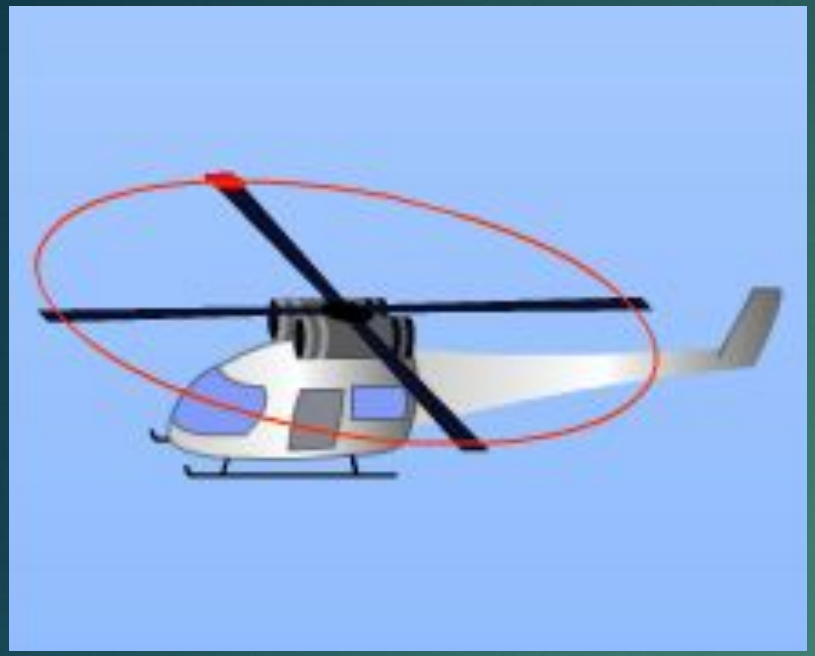

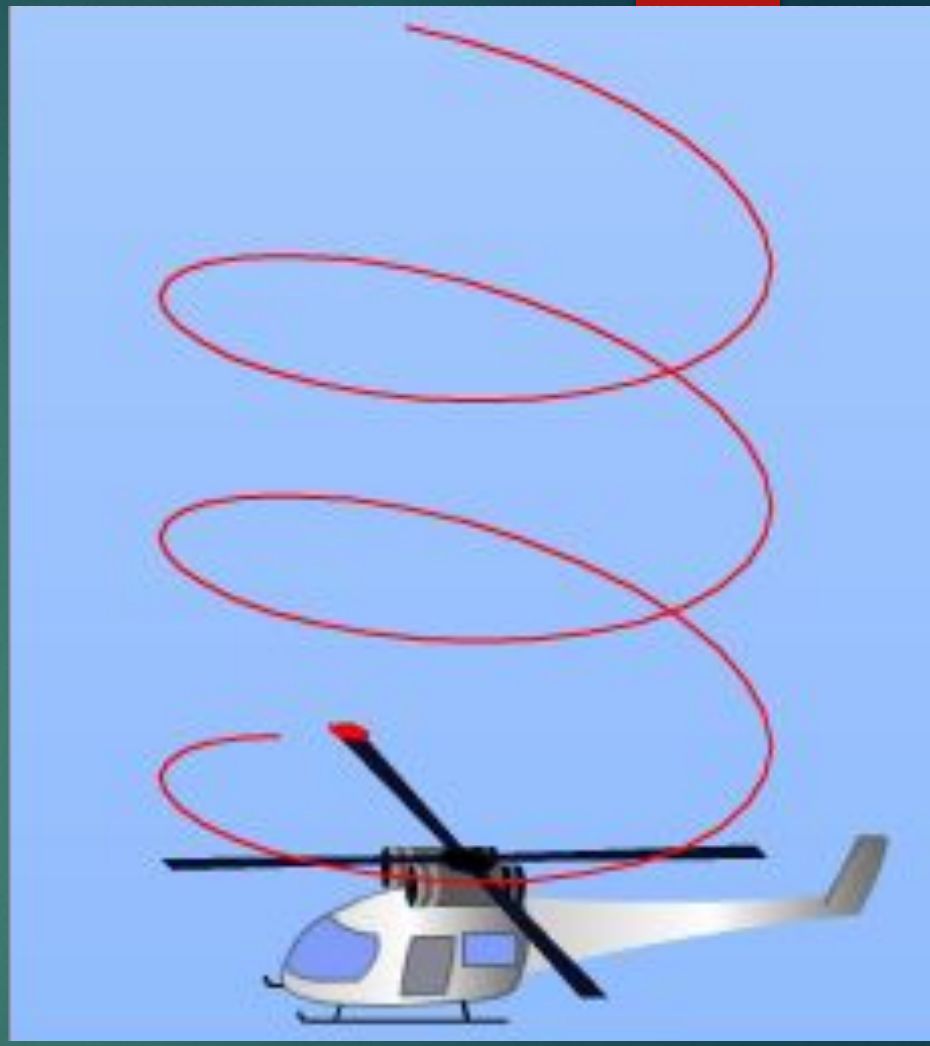

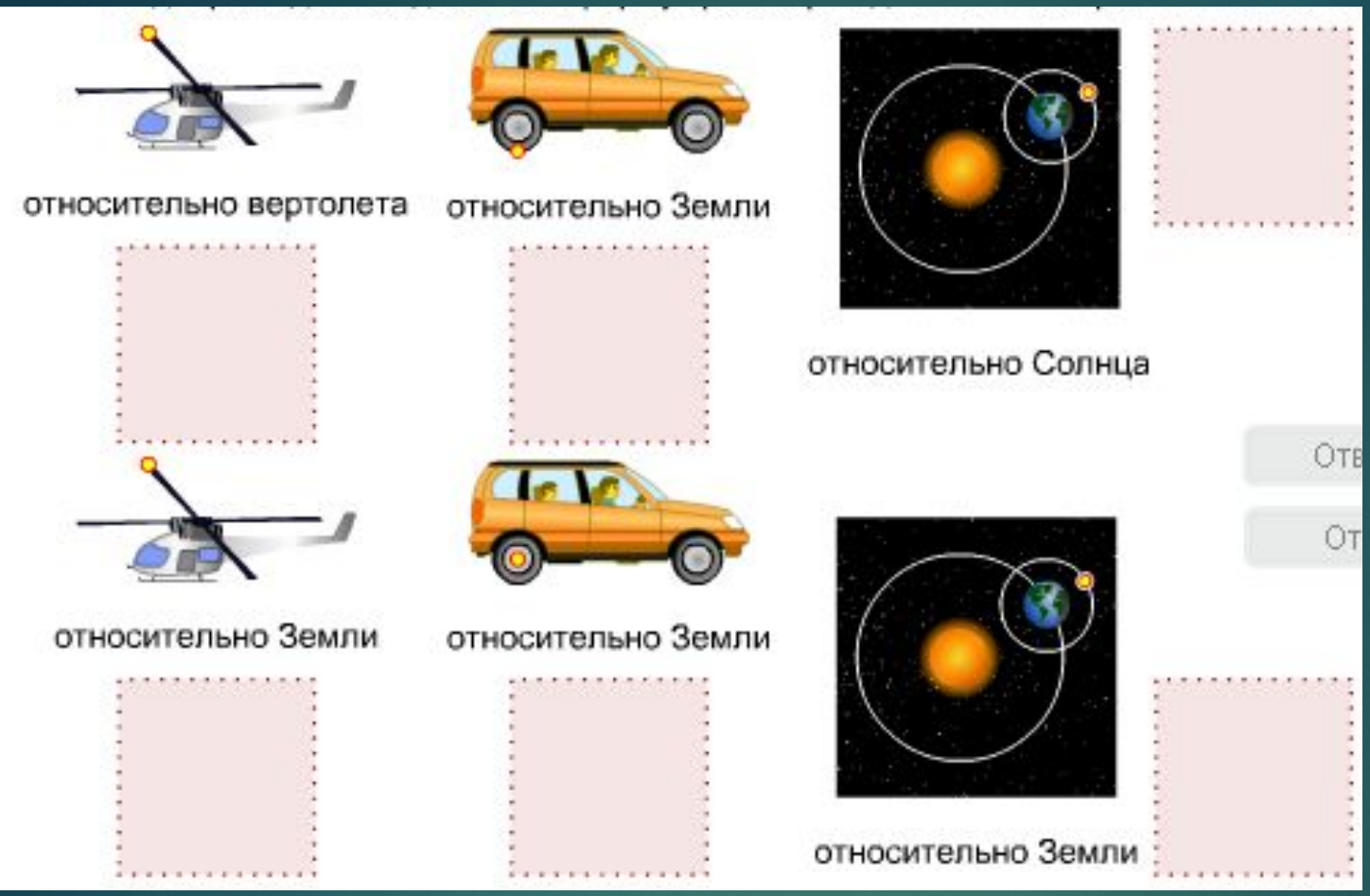
относительно вертолета
относительно Земли
относительно Солнца
относительно Земли
относительно Земли
относительно Земли

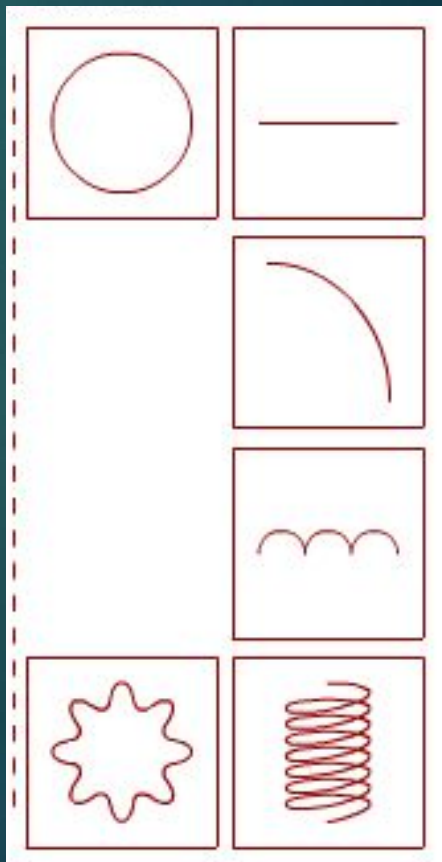