Тема урока:
«Момент силы»

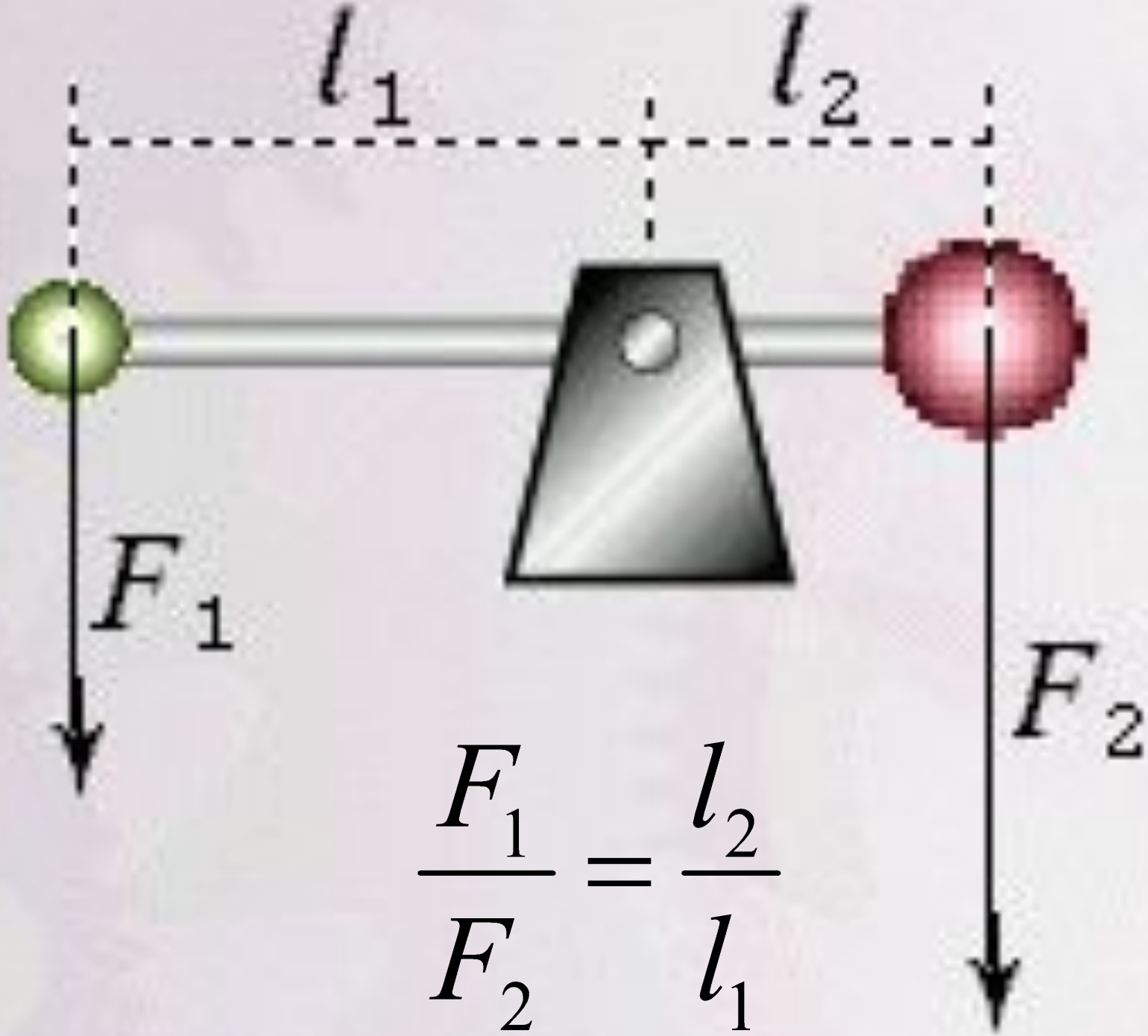

$$\frac{F_1}{F_2} = \frac{l_2}{l_1}$$

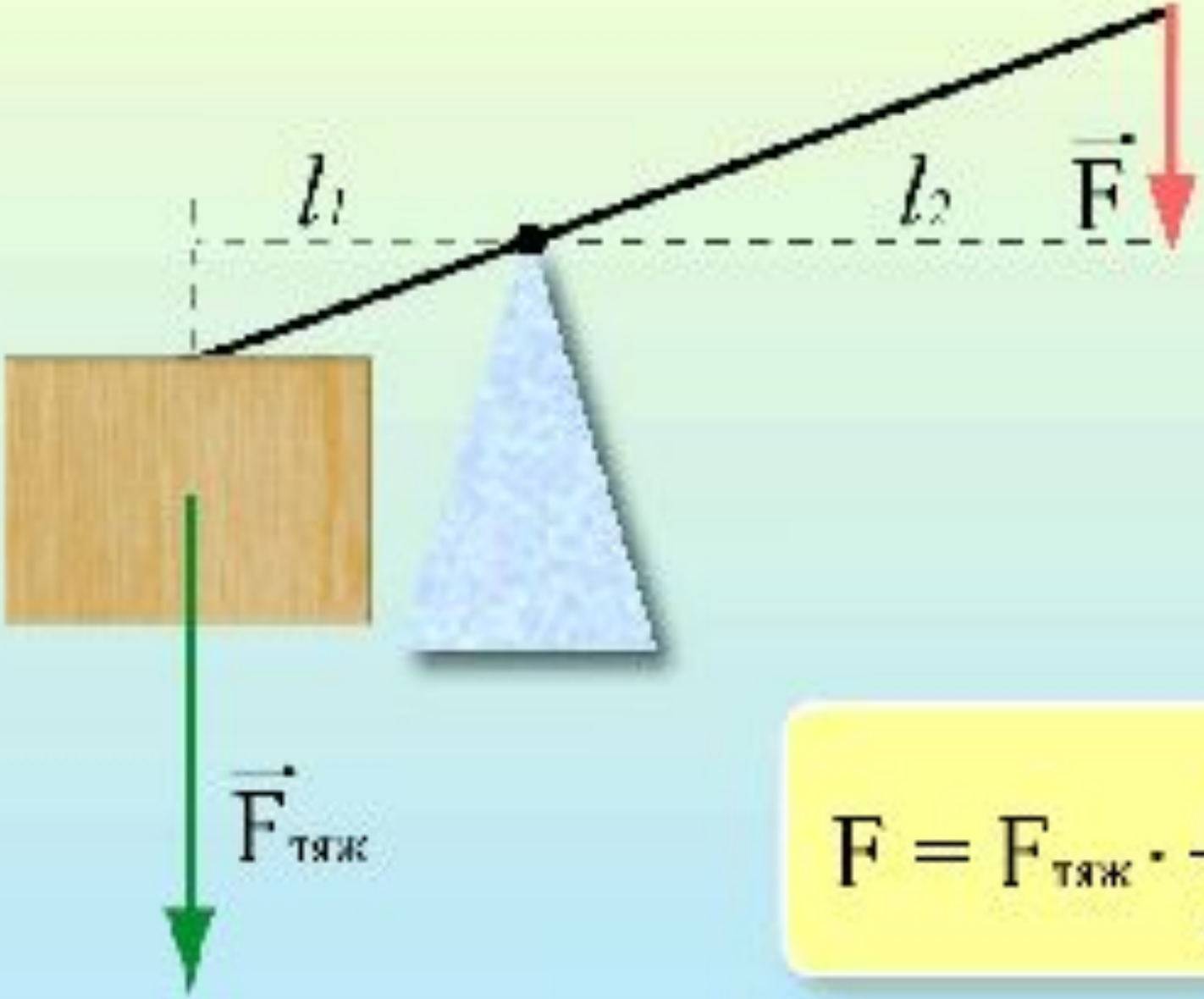

$$F = F_{тяж} \cdot \frac{l_1}{l_2}$$

$$F_1 l_1 = F_2 l_2$$

$$M = Fl$$

$$M_1 = M_2$$

Рычаг находится в равновесии под действием двух сил, если момент силы, вращающей его по часовой стрелке, равен моменту силы, вращающей его против часовой стрелки.

$$M_1 = M_2$$

Это правило называют правилом моментов.

Момент силы характеризует действие силы и показывает, что оно зависит одновременно и от модуля силы, и от ее плеча.

Действительно, дверь тем легче повернуть, чем дальше от оси вращения приложена действующая на нее сила; ведро тем легче поднять из колодца, чем длиннее ручка ворота и т. д.

Рычаги в технике, быту и природе

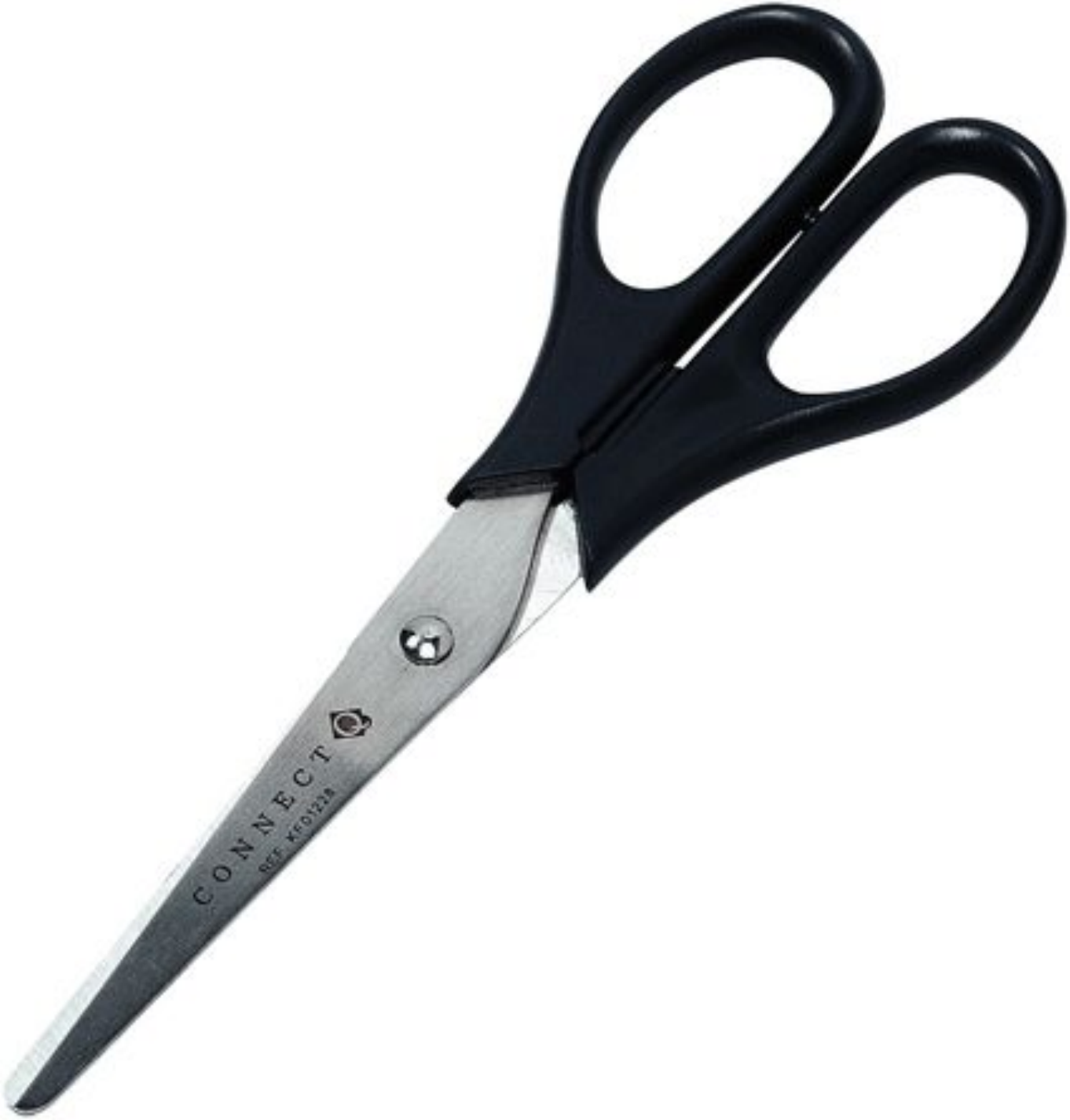
CONNECT

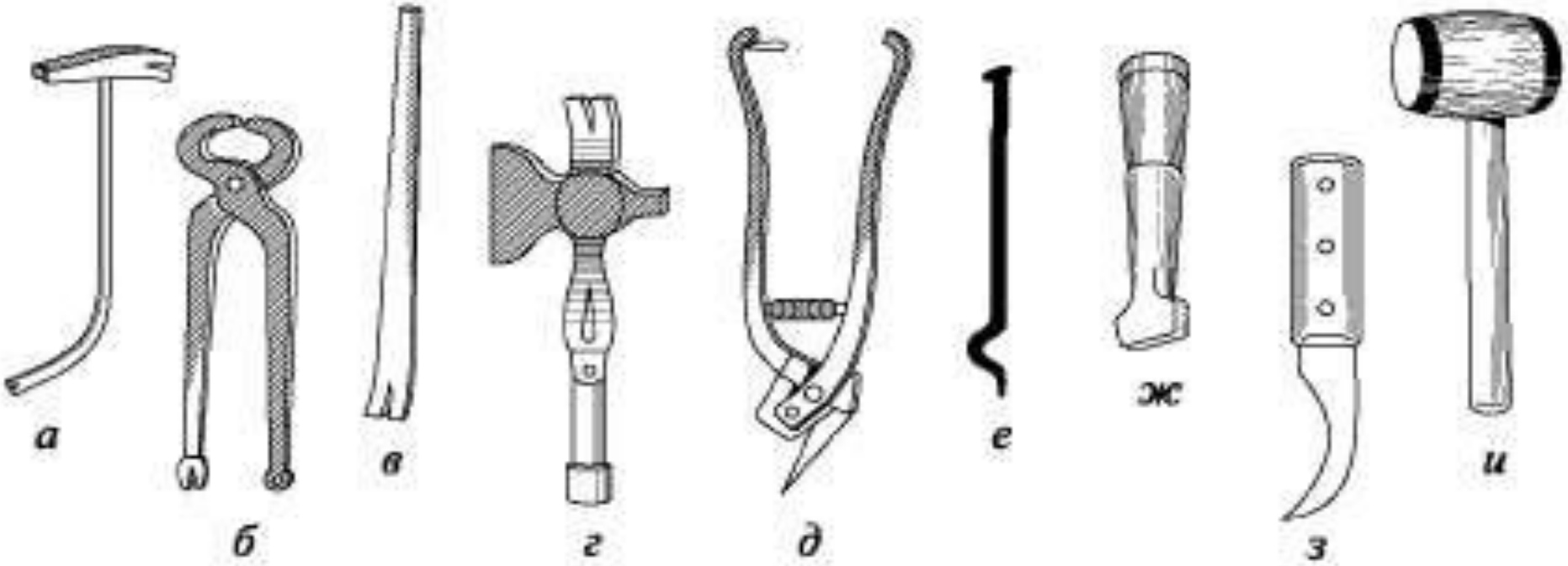
а
б
в
г
д
е
ж
з
и

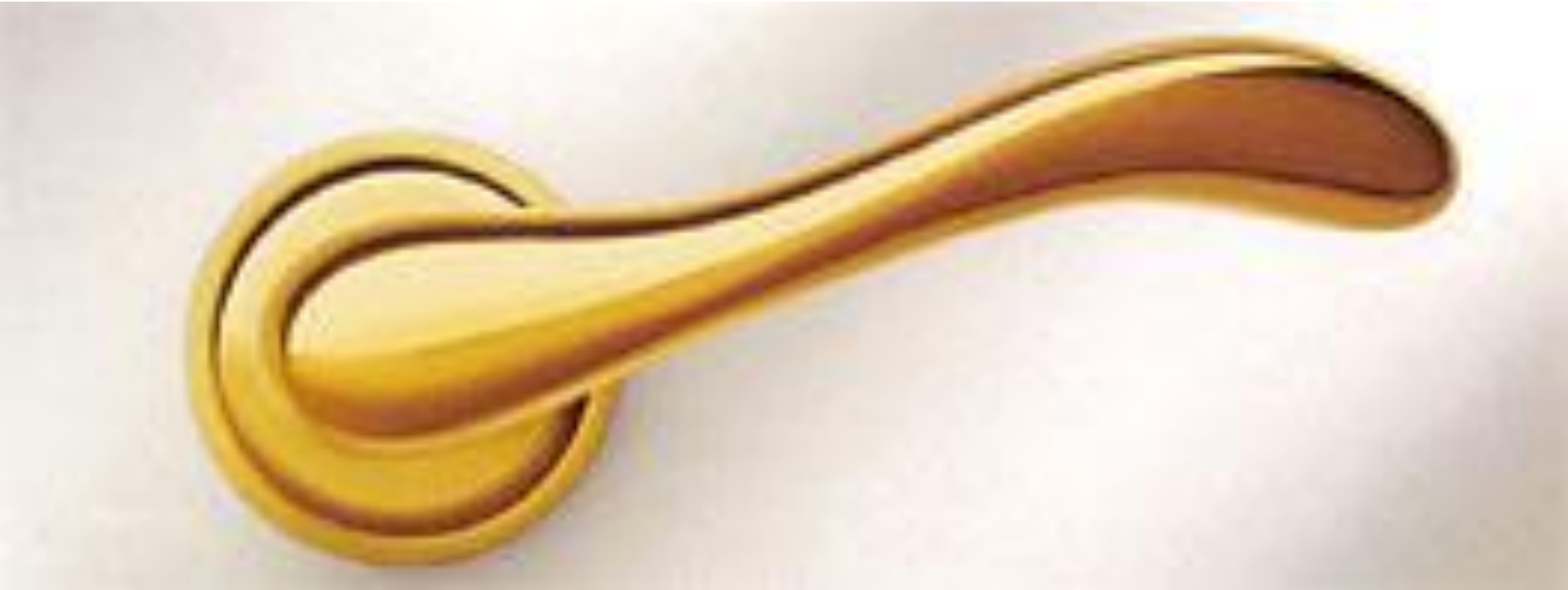

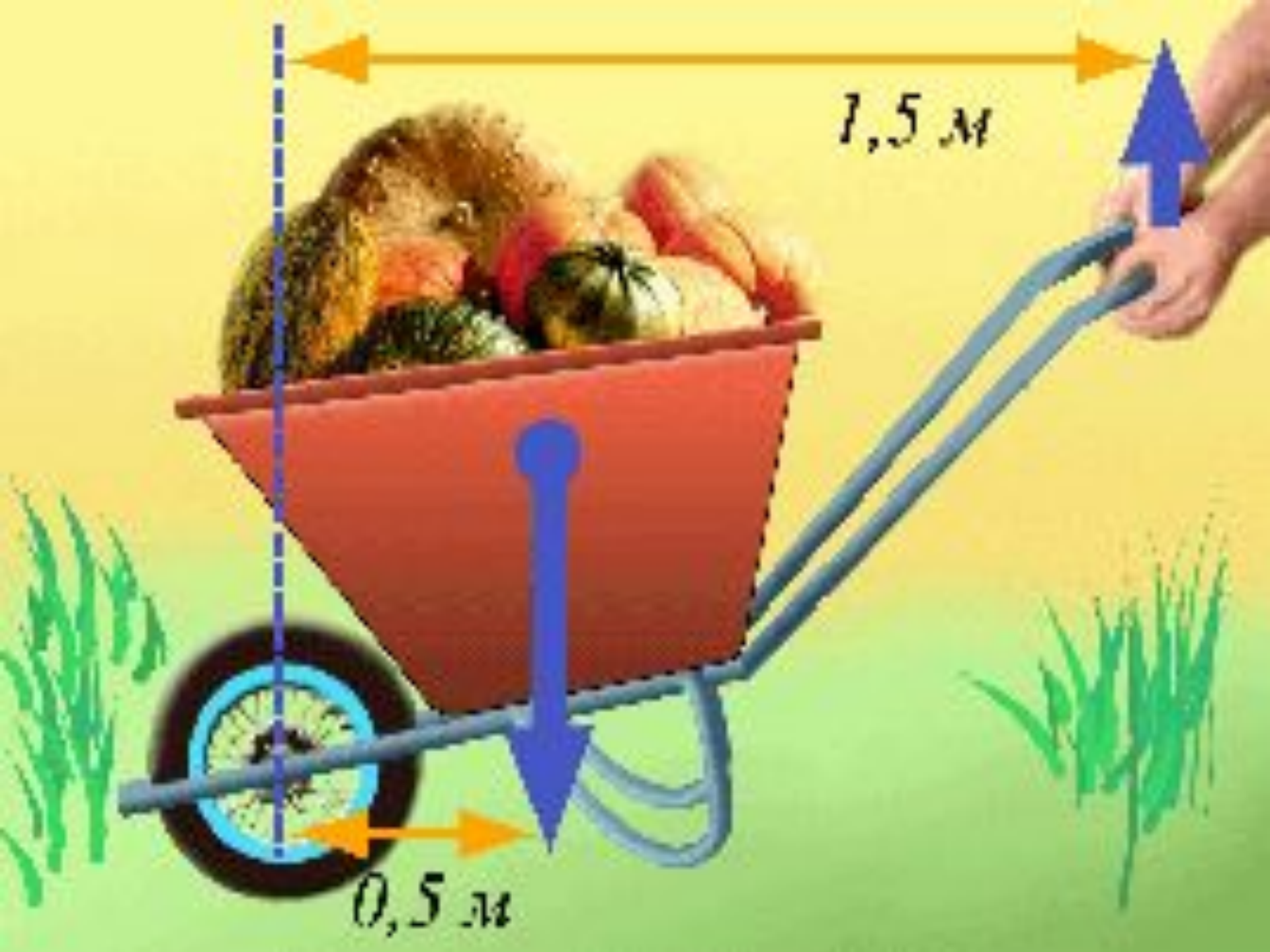
1,5 м
0,5 м

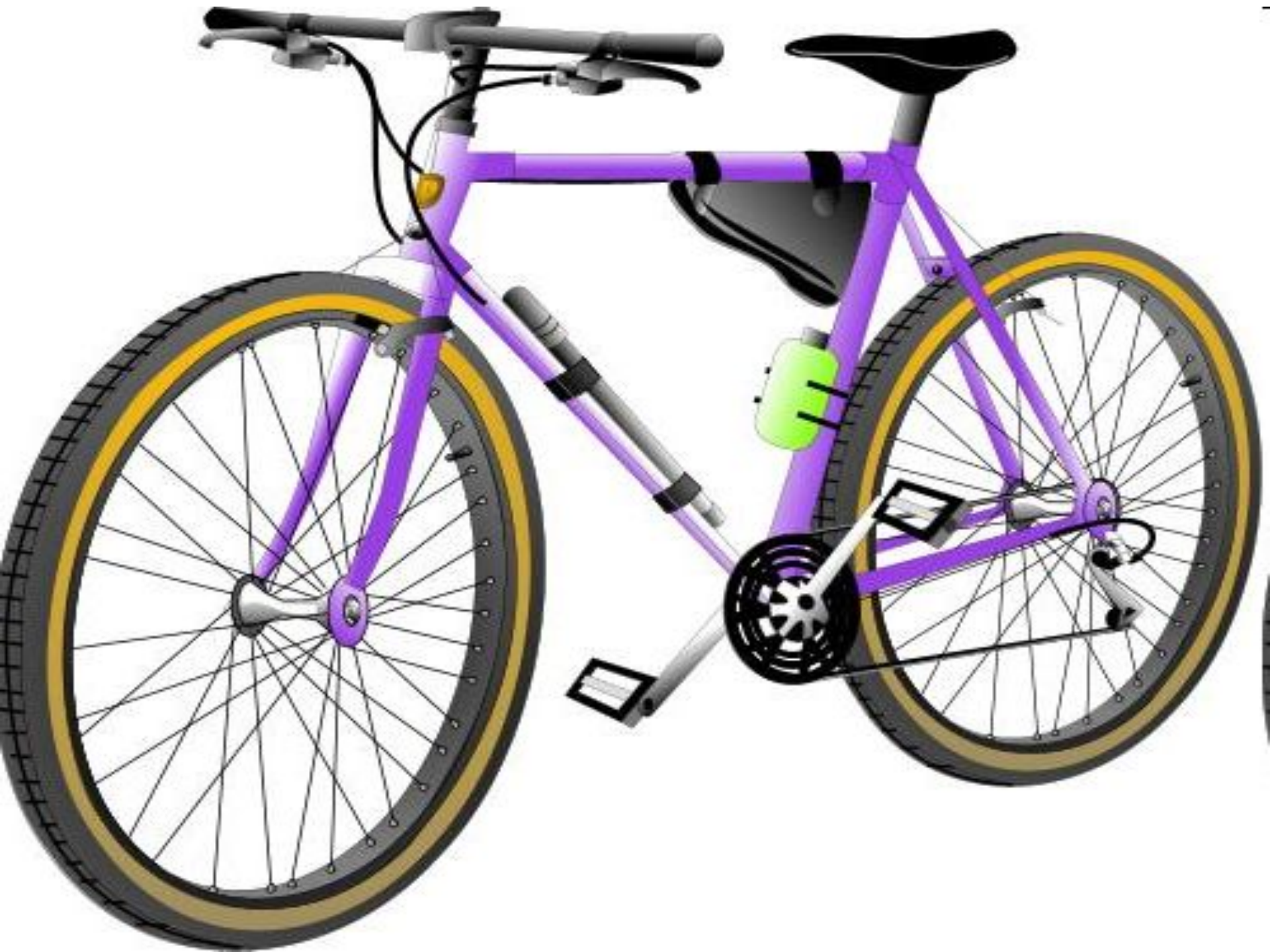

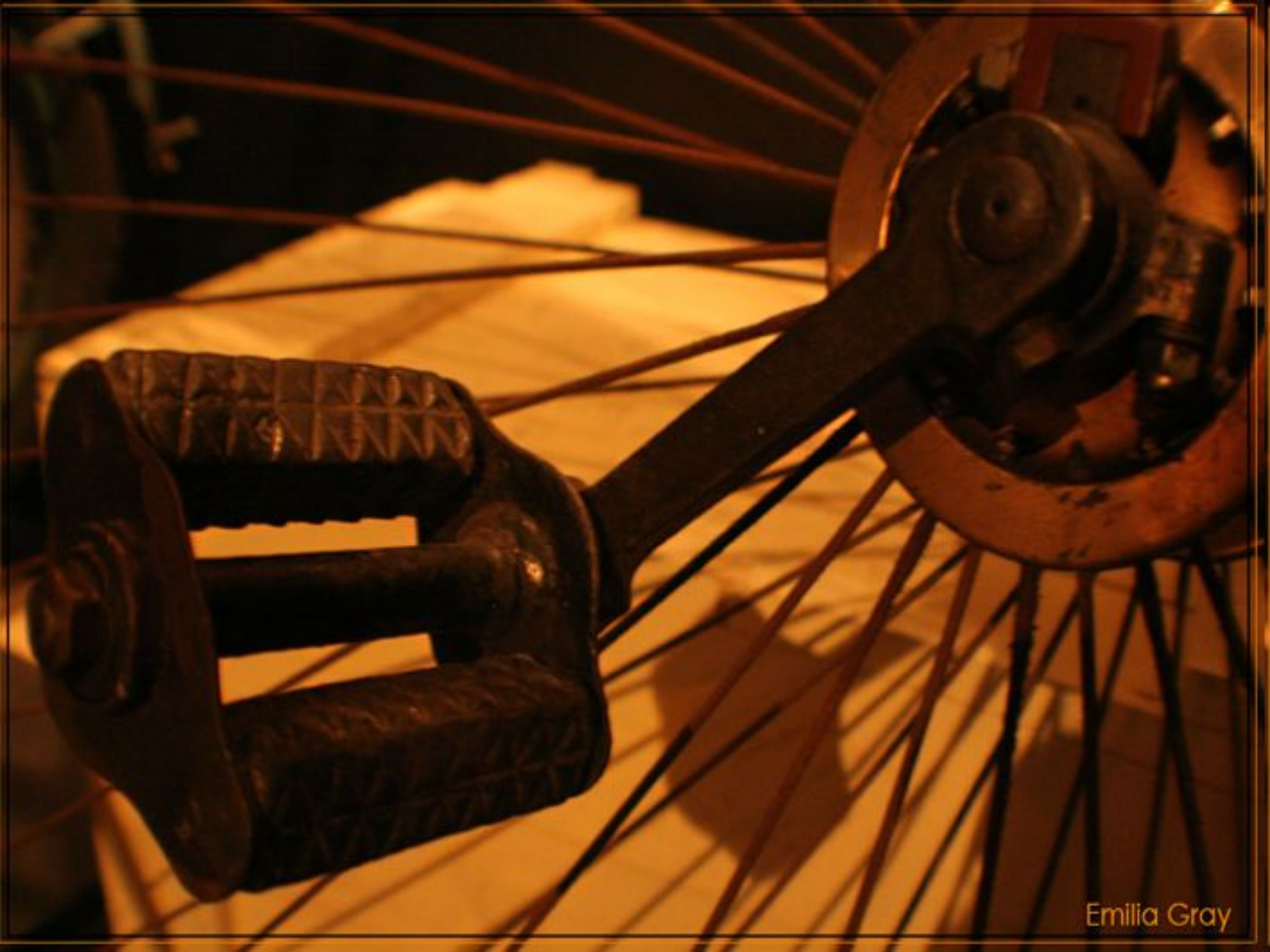
Emilia Gray

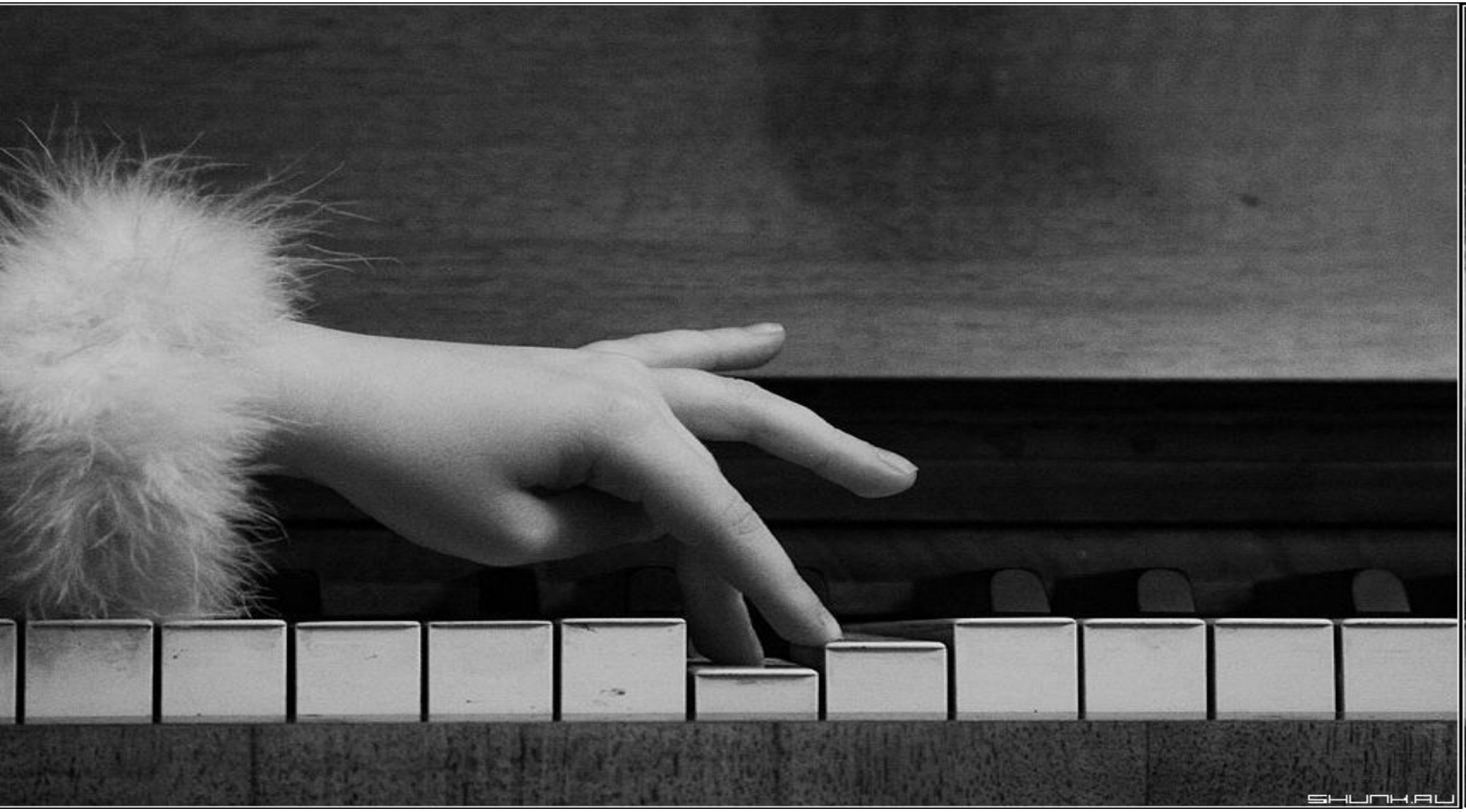
SKUNK.AU

Задача

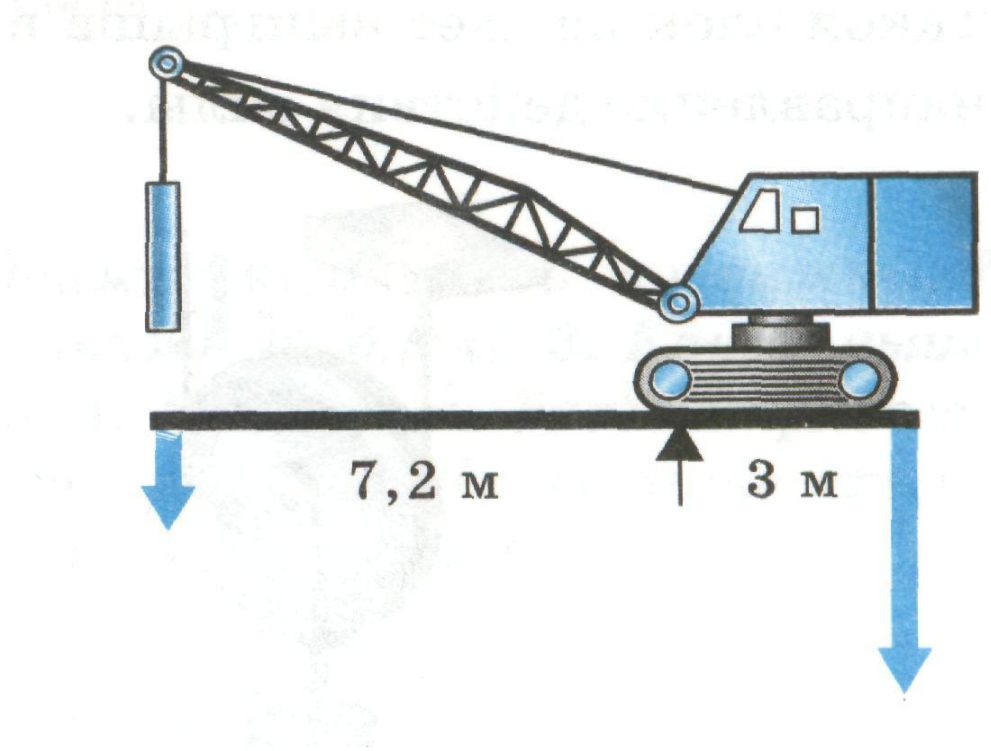

Рассчитайте, какой груз можно поднимать при помощи этого крана, если масса противовеса 1000 кг. Сделайте расчет, пользуясь правилом моментов сил.

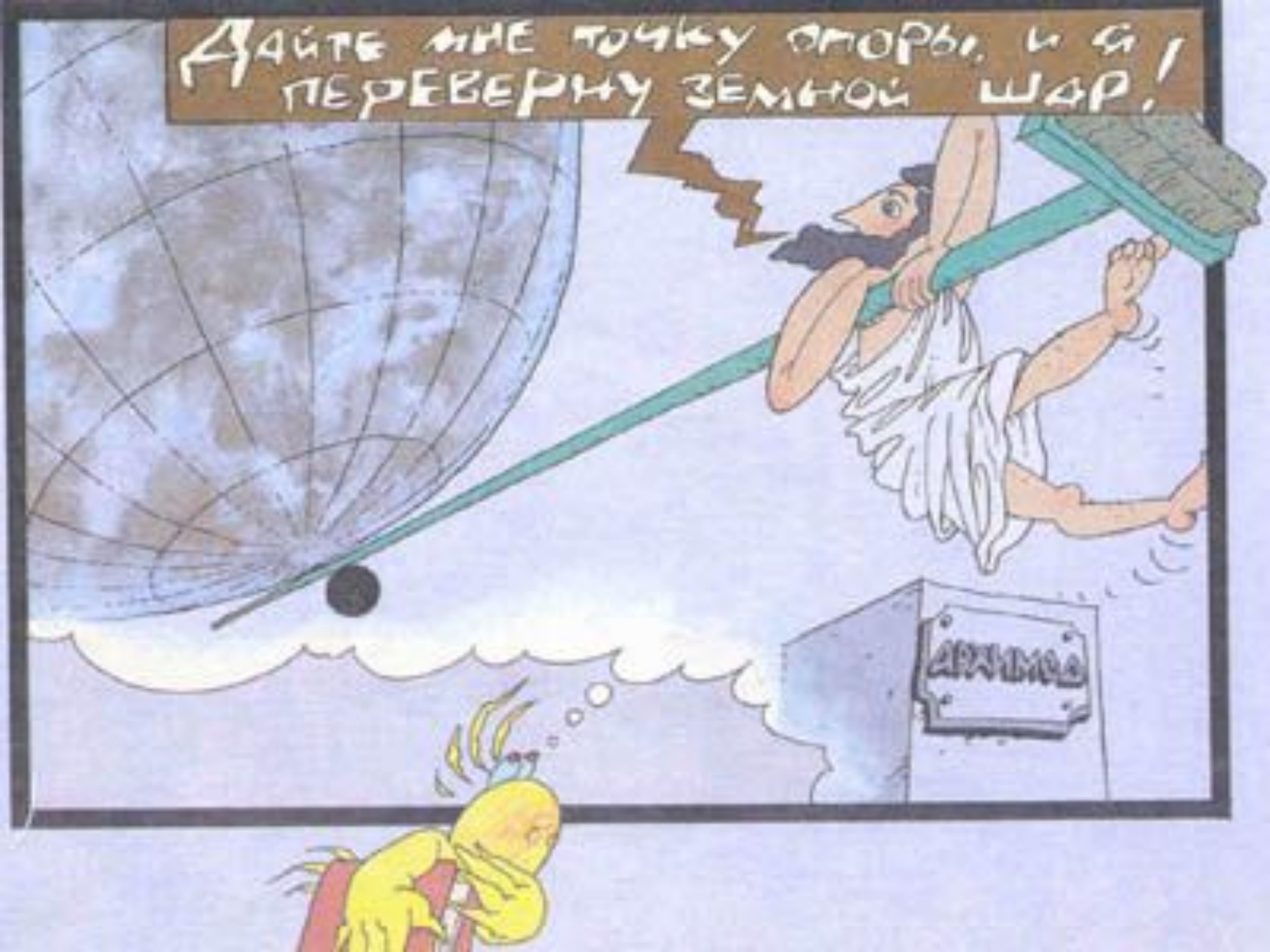
Дайте мне точку опоры, и я переверну земной шар!
АРХИМЕД

- Презентацию к уроку в 7 классе приготовила

  учитель физики Саранчина л.п.