...Книга природы

...написана на языке матема

без неё напрасное блужда

в тёмном лабиринте.

Галилео Галилей

Математические линии

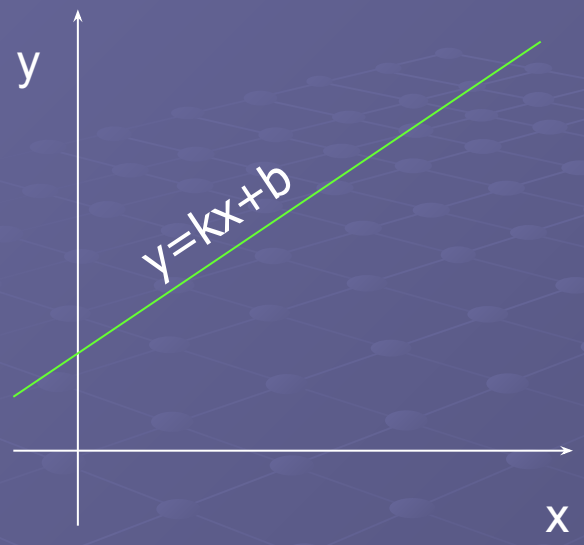

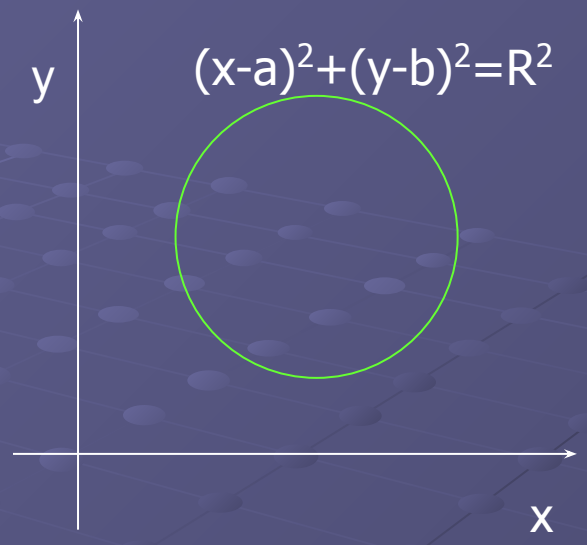

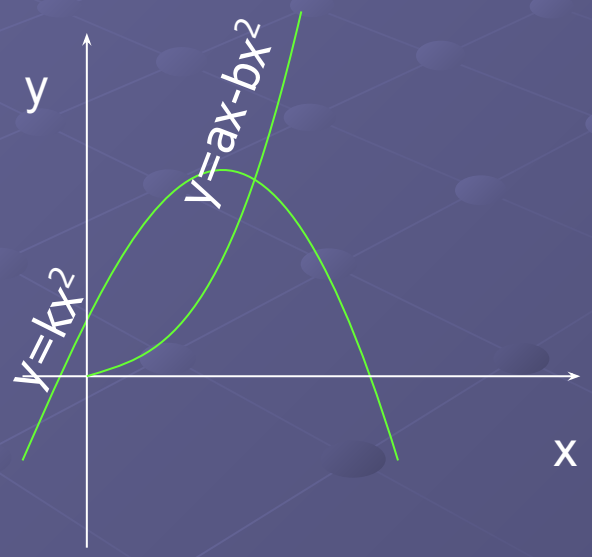

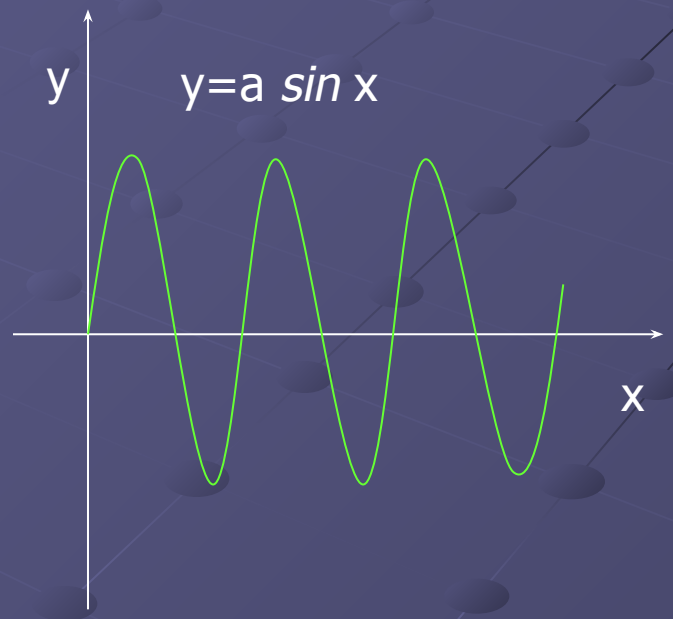

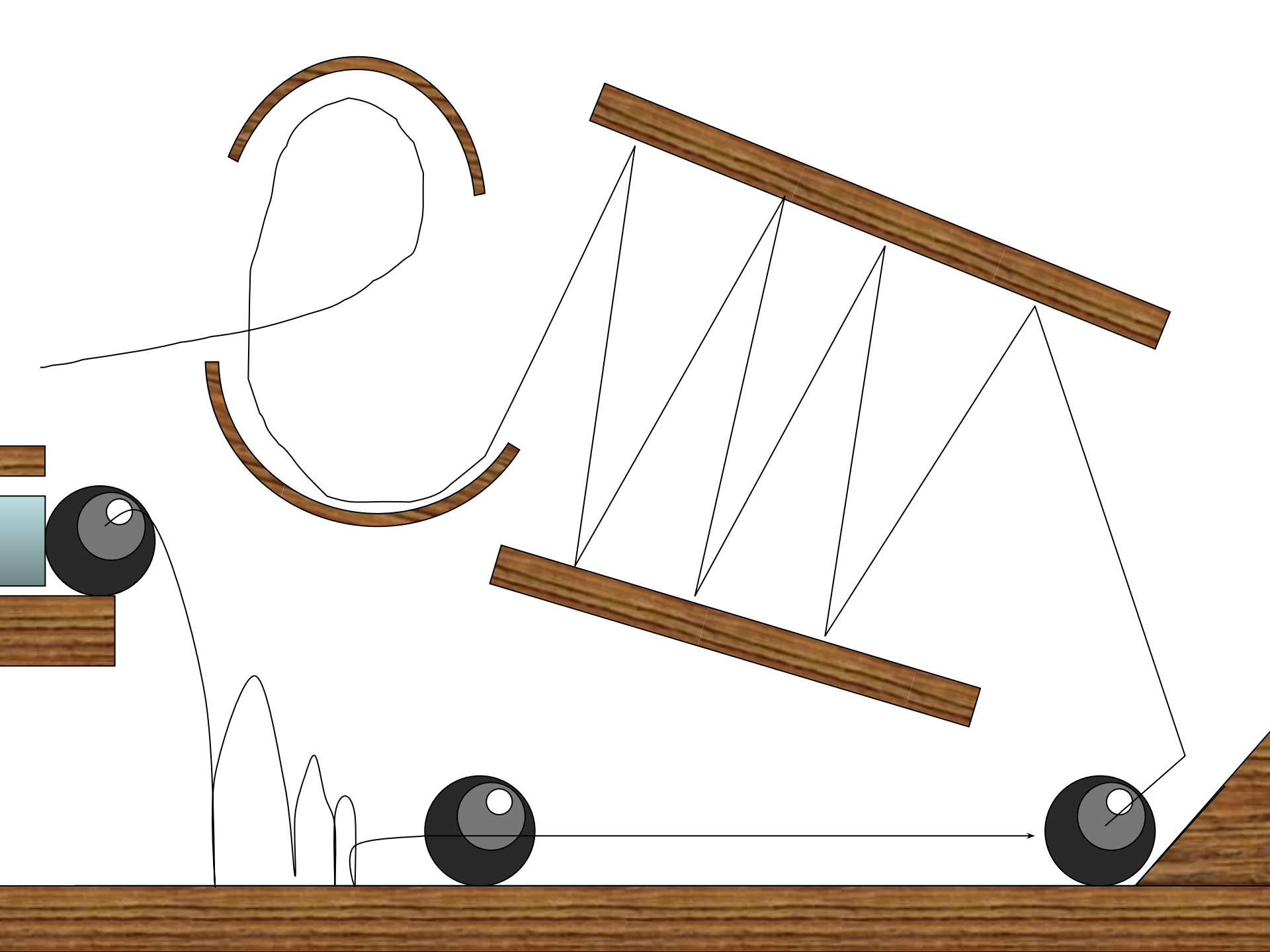

Способы описания движения

Словесный способ

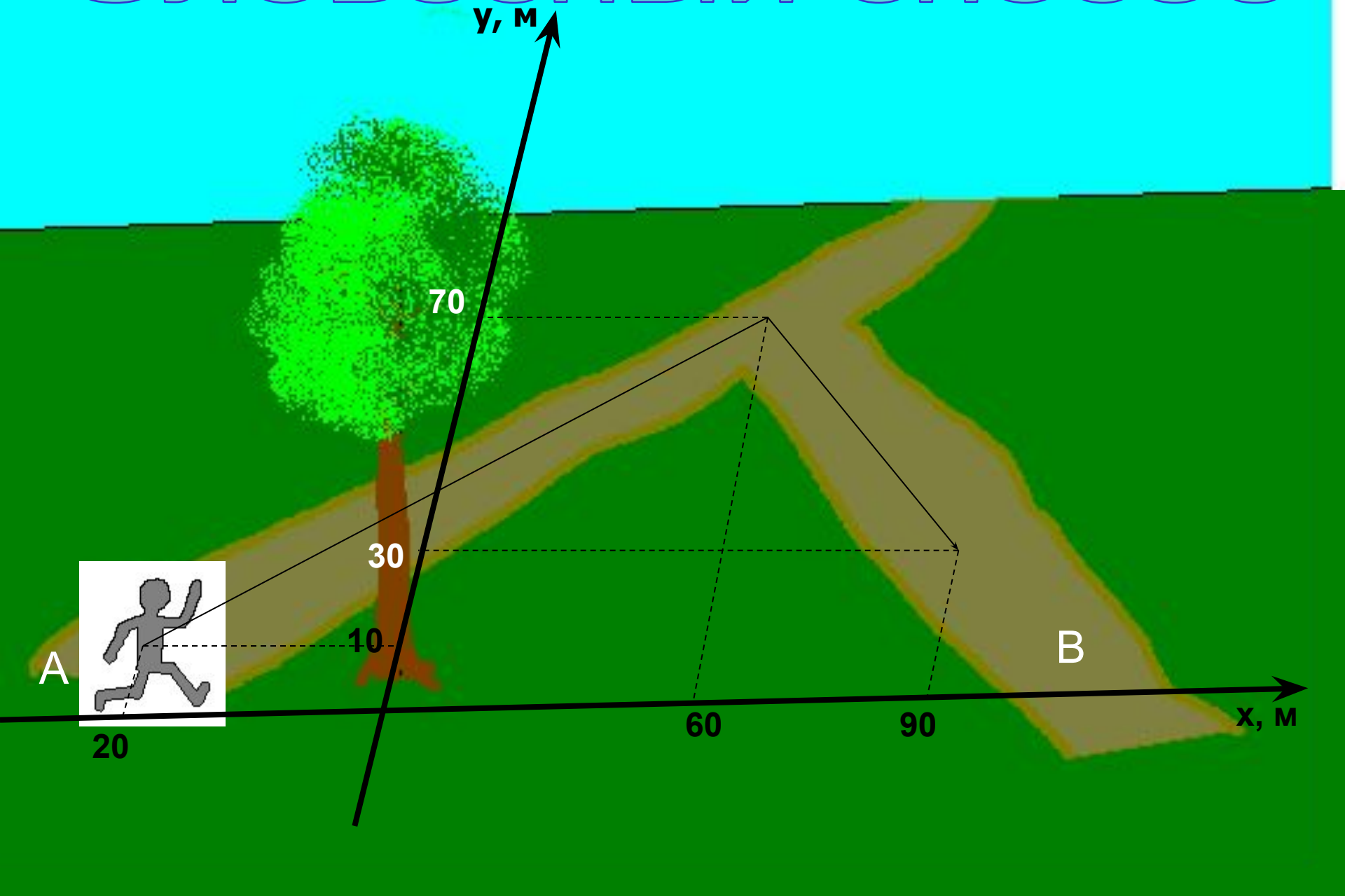

Аналитический способ

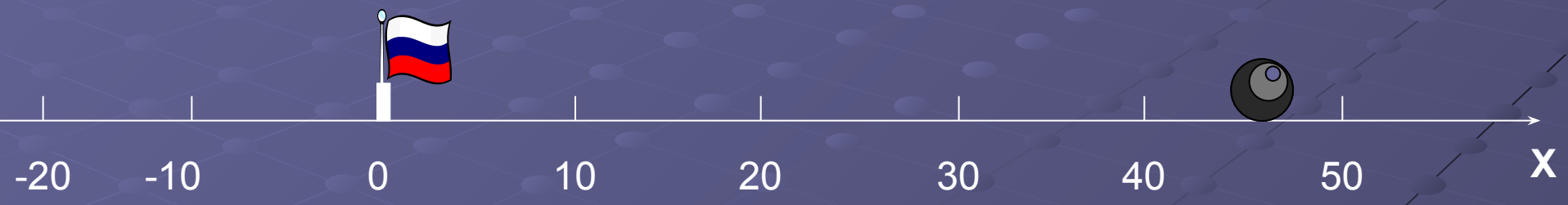

v_x=10м/с;

X_0=-20м;

X=-20+10t

Графический способ

График движения

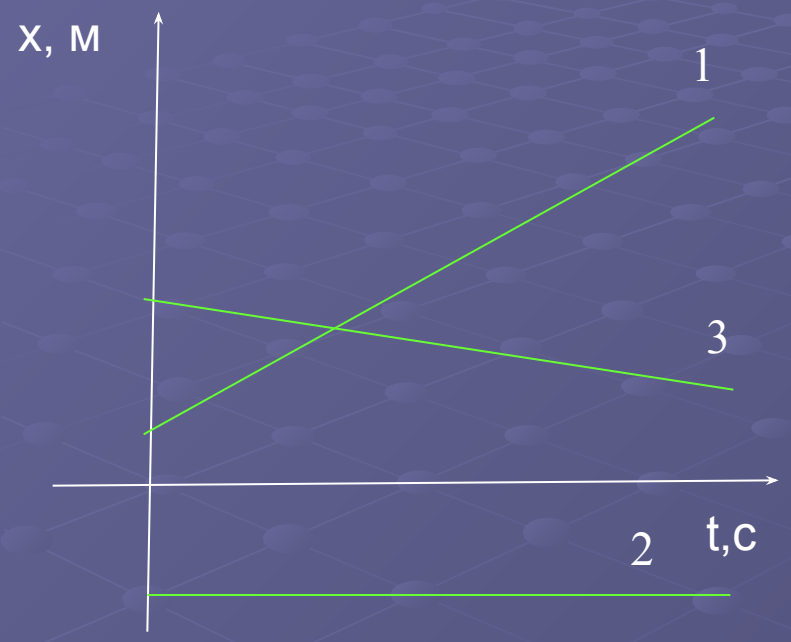

$x_1=x_0+v_xt;$

$x_2=-x_0;$

$x_3=x_0-v_xt;$

График скорости

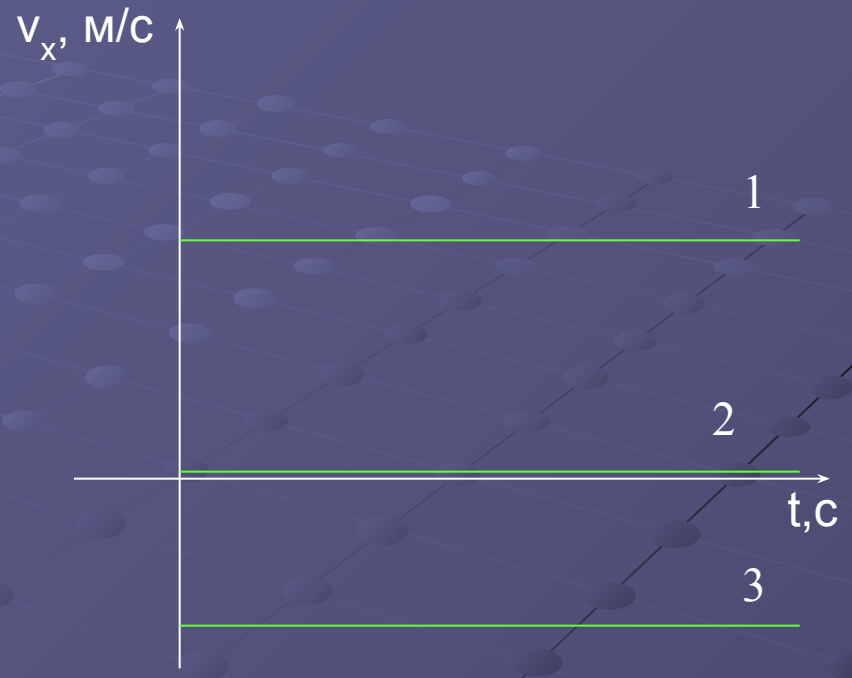

$v_{x1}>0;$

$v_{x2}=0;$

$v_{x3}<0.$

Даны уравнения движения двух тел:

$x_1=10t$, $x_2=6-2t$,

Охарактерезуйте движение, найдите место и время встречи.

$\vec{v}_1 \uparrow\uparrow O_x$, $\vec{v}_2 \uparrow\downarrow O_x$,

$x_{01}=0$, $x_{02}=6$м,

$v_{x1}=10$м/с, $v_{x2}=-2$м/с,

Место встречи: $x_1=x_2$,

$10t=6-2t$,

$t=0,5$с, $x=5$м.

По графику движения напишите уравнение x(t), постройте график проекции скорости.

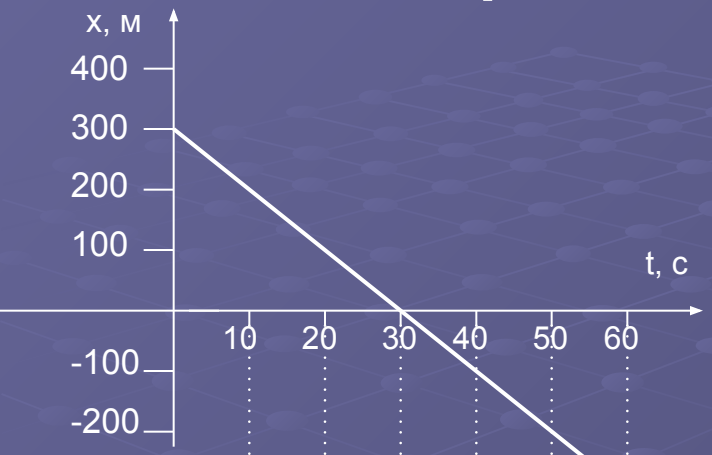

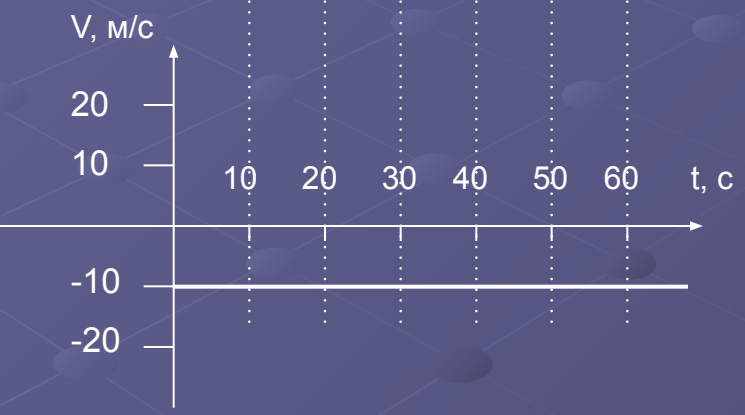

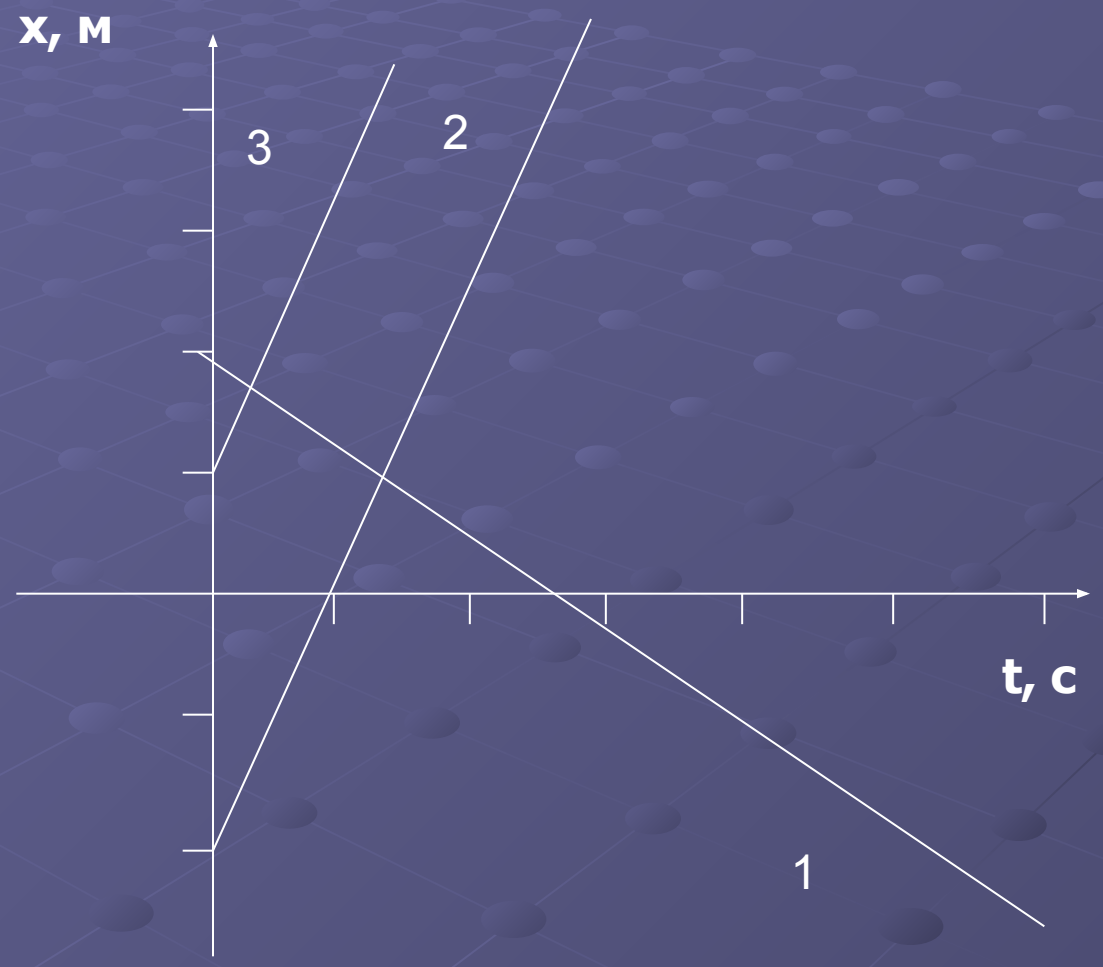

Тело движется равномерно прямолинейно, вектор скорости $\vec{V}$ сонаправлен с осью 0x (v Ox);

x_0=300м,

v_x= -10 м/с,

x = 300 - 10t.

x, м
3
2
t, с
1

Спасибо за урок!

Презентацию подготовили:

Учитель: Козлова Елена Александровна

Идея: Козлова Елена Александровна

Вёрстка, дизайн: Кабанов Владимир,

Сарнецкий Евгений,

Ермаков Иван.

Ещё раз спасибо!