# Лабораторная работа №1

***Определение цены деления измерительного прибора.***

- *Цель работы*: определить цену деления измерительного цилиндра (мензурки) и научиться определять с его помощью объем жидкости.
- *Приборы и материалы*: измерительный цилиндр, стакан с водой, пузырек, колба и другие сосуды.

# Тренировочные задания и вопросы.

1. Найдите цену деления и снимите показания стрелки.

а)

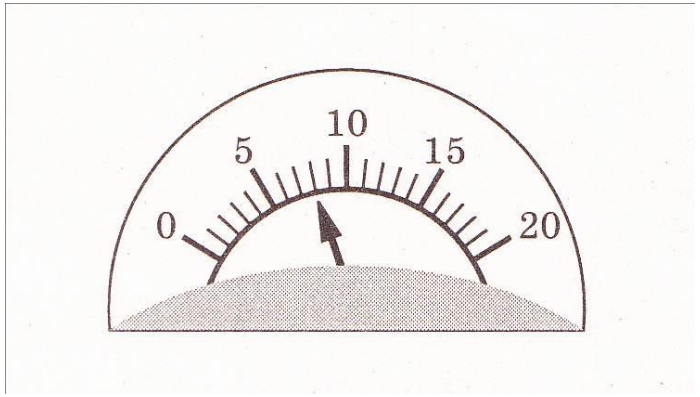


б)

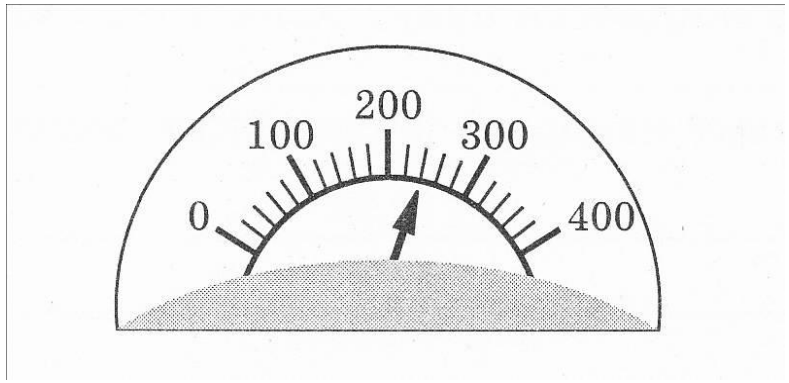


Цена деления =

Показания стрелки =

Цена деления =

Показания стрелки =

2.

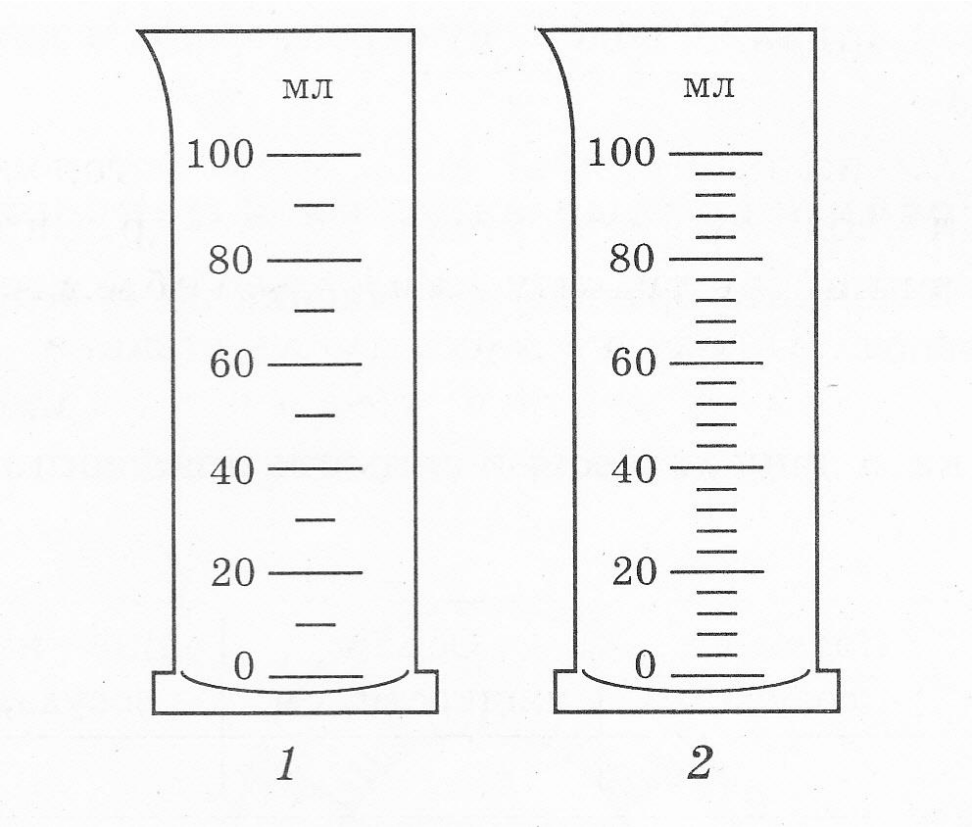

Найдите цену деления мензурок 1 и 2.

Цена деления мензурки 1 - _____

Цена деления мензурки 2 - _____

С помощью какой мензурки -1 или 2- измерения объема жидкости будут более точными?

3.

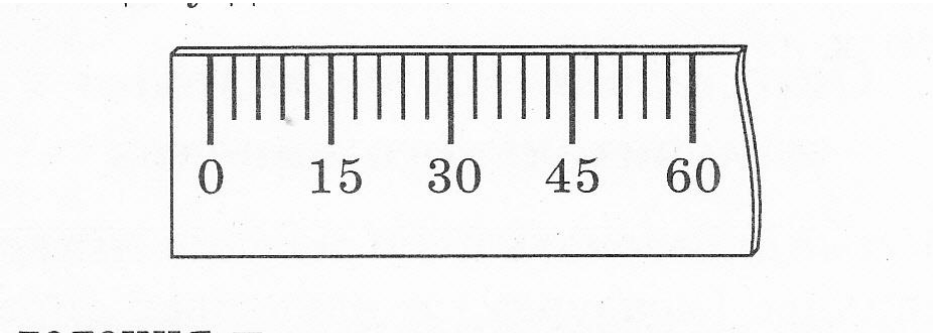

Найдите цену деления:

Цена деления = _____

4. Что значит измерить физическую величину?

5. Приведите примеры физических величин.

6. Приведите примеры измерительных приборов, применяемых на практике.

# Ход работы:

1. Определим цену деления мензурки.

Цена деления = ____

2. Составим таблицу результатов.

| № опыта | Название сосуда | Объем жидкости, $см^3$ | Вместимость сосуда, $см^3$ |
|---|---|---|---|
| 1 | | | |
| 2 | | | |
| 3 | | | |

***Вывод:***