дз Постоянный ток

- 1. Какими носителями электрического заряда создается ток в газах и в электролитах?

A. и в газах, и в электролитах – только ионами
B. в газах – только ионами, в электролитах – ионами и электронами
C. в газах – электронами и ионами, в электролитах – только ионами
D. и в газах, и в электролитах – только электронами

2.Как изменится сила тока, протекающего через медный провод, если уменьшить в 2 раза напряжение между его концами, а длину этого провода увеличить в 2 раза?

A. не изменится
B. уменьшится в 2 раза
C. увеличится в 4 раза
D. уменьшится в 4 раза

3.

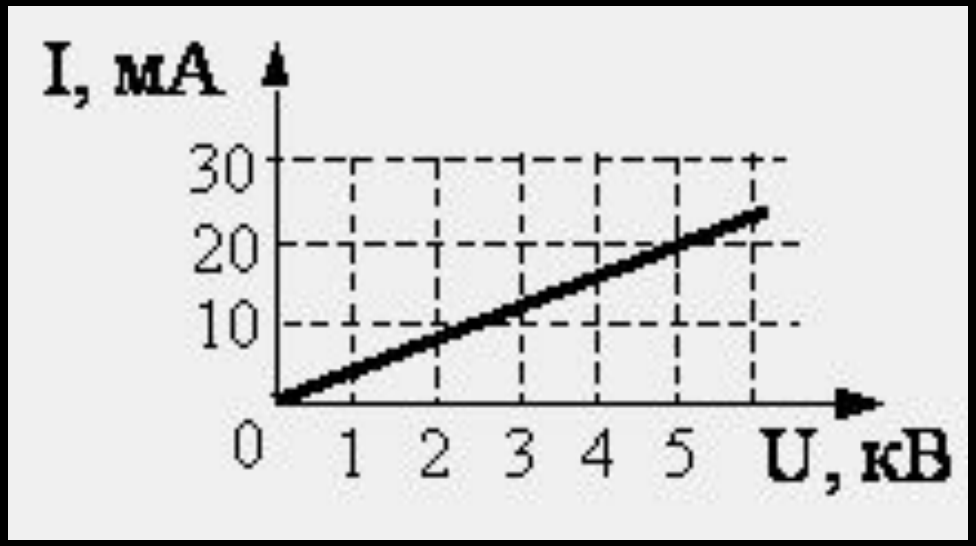

На рисунке изображен график зависимости силы тока от напряжения на одной из секций телевизора. Чему равно сопротивление этой секции?

A. 250 кОм
B. 0,25 Ом
C. 10 кОм
D. 100 Ом

4.

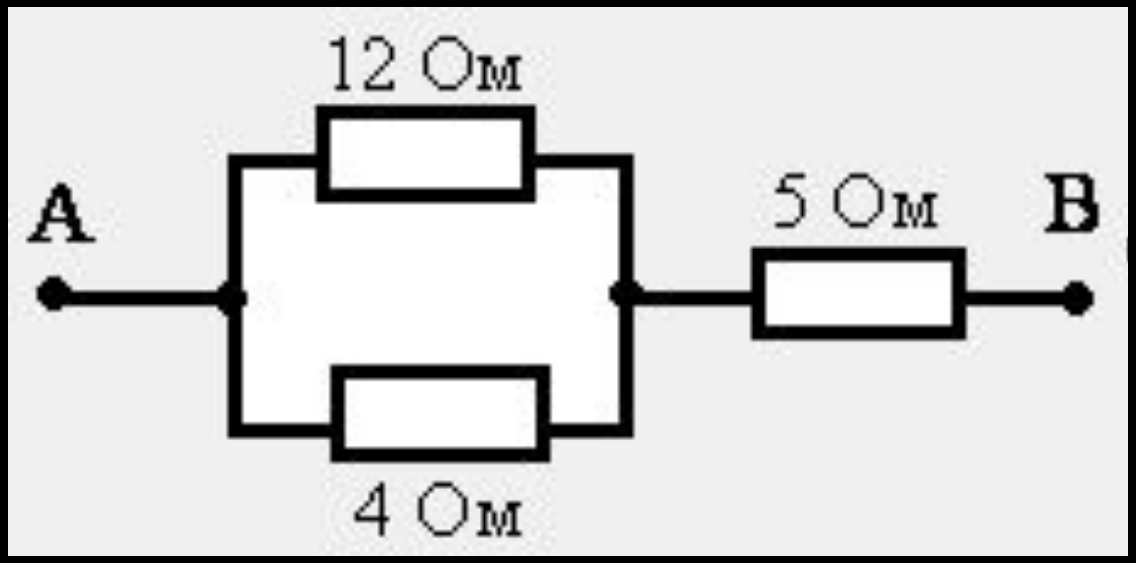

Сопротивление между точками А и В электрической цепи, представленной на рисунке, равно

A. 3 Ом
B. 5 Ом
C. 8 Ом
D. 21 Ом

- 5. Два резистора, имеющие сопротивления R1 = 3 Ом и R2 = 6 Ом, включены параллельно в цепь постоянного тока. Чему равно отношение мощностей P1/P2 электрического тока, выделившихся в этих резисторах?

A. 1 : 1
B. 1 : 2
C. 2 : 1
D. 4 : 1

6. Паяльник, рассчитанный на напряжение U1 = 220 В, подключили в сеть с напряжением U2 = 110 В. Как изменилась мощность, потребляемая паяльником? Сопротивление спирали паяльника считать постоянным.

A. уменьшилась в 4 раза
B. увеличилась в 2 раза
C. уменьшилась в 2 раза
D. увеличилась в 4 раза

7. При лечении электростатическим душем к электродам электрической машины прикладывается разность потенциалов 10 кВ. Какой заряд проходит между электродами за время процедуры, если известно, что электрическое поле совершает при этом работу, равную 3,6 кДж?

A. 36 мКл
B. 0,36 Кл
C. 36 МКл
D. $1{,}6\times10^{-19}$ Кл