Простые механизмы.

Применение в быту, технике и живой природе.

Выполнила:
Волкова Валентина Алексеевна,
учитель физики
МБОУ «СОШ № 4» г. Урай

Цели работы:

- Продолжить изучение простых механизмов;
- Показать, где встречаются и как применяются, используются простые механизмы

Выполнить тестовое задание

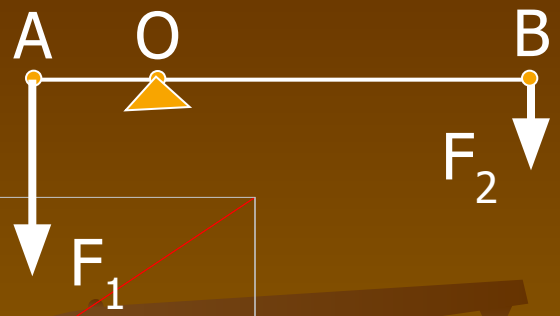

1. Какой отрезок является плечом силы F_1?

а) АО;

б) ОВ;

в) АВ .

$$\frac{F_1}{F_2} = \frac{l_2}{l_1}$$

2. Как называется равенство:

а) правило моментов;

б) условие равновесия рычага;

в) определение момента.

3. Какую физ. величину определяют по формуле: $M=F \cdot l$

а) работу;

б) силу;

в) момент силы.

4. В каких единицах измеряют момент силы?

а) Дж;

б) Н;

в) Н · м.

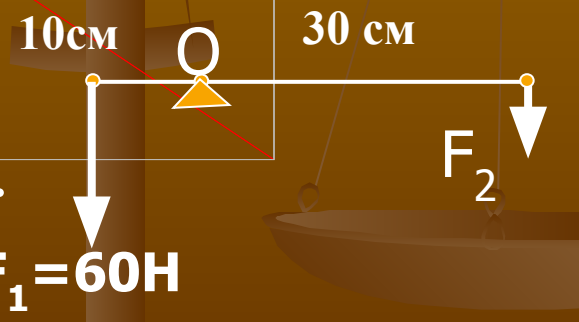

5. Вычислить силу F_2, уравновешивающую силу F_1.

а) 10 Н;

б) 20 Н;

в) 30 Н.

Простые механизмы

- рычаг
  - блок
  - ворот
- наклонная плоскость
  - клин
  - винт

Простые механизмы нашли широкое применение в различных областях жизнедеятельности человека:

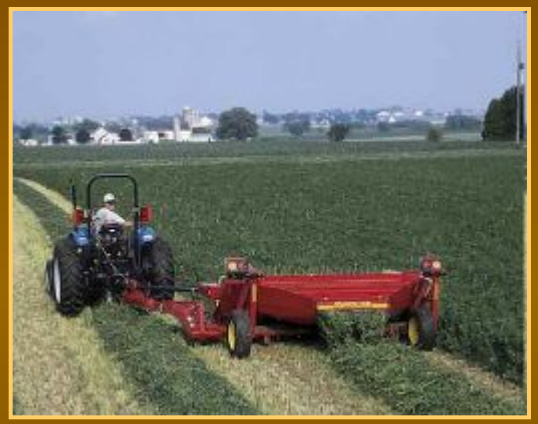

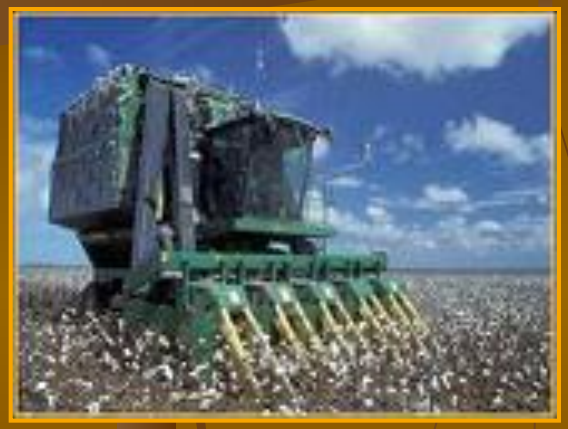

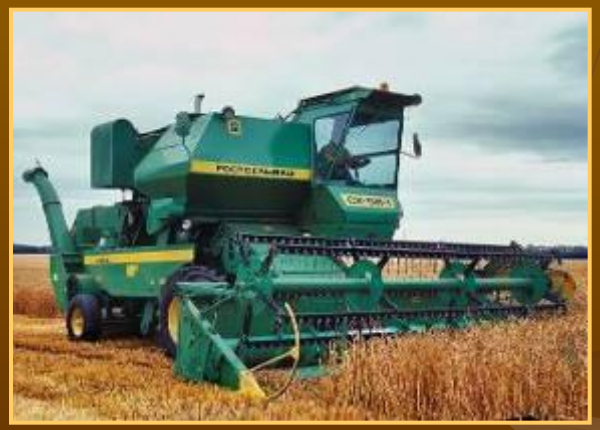

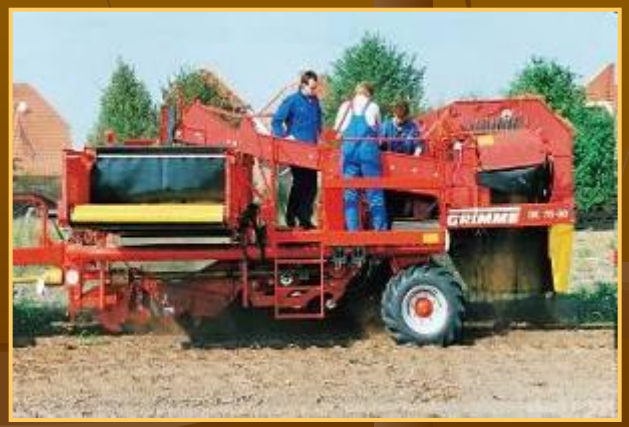

в сельском хозяйстве

в технике

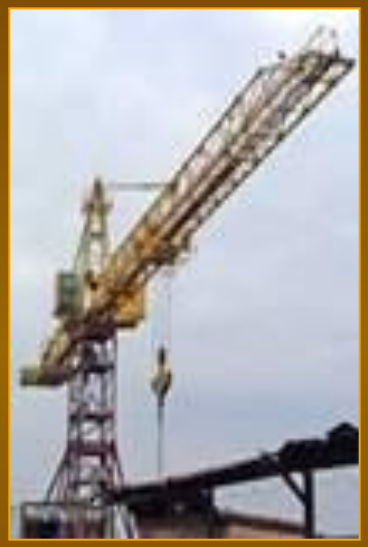

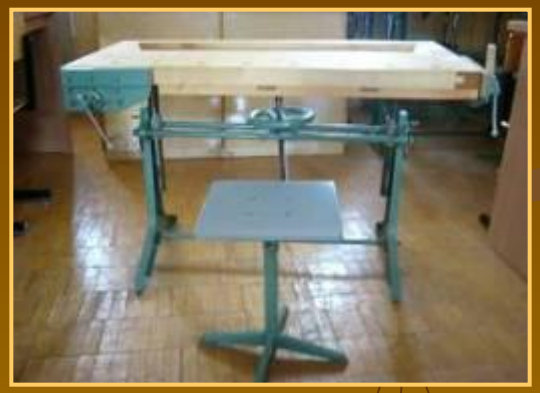

Слесарный станок

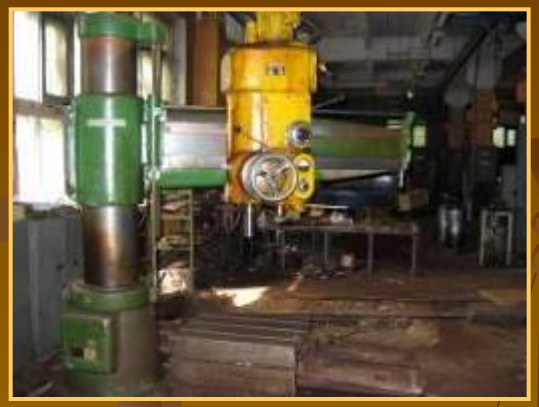

Токарный станок

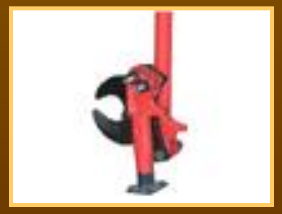

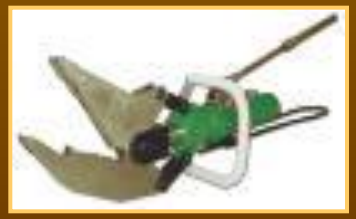

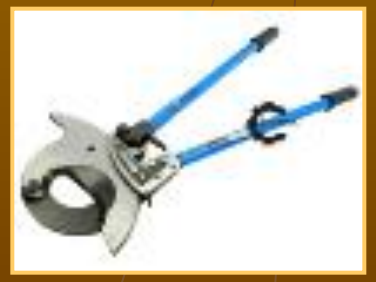

Инструменты спасателей

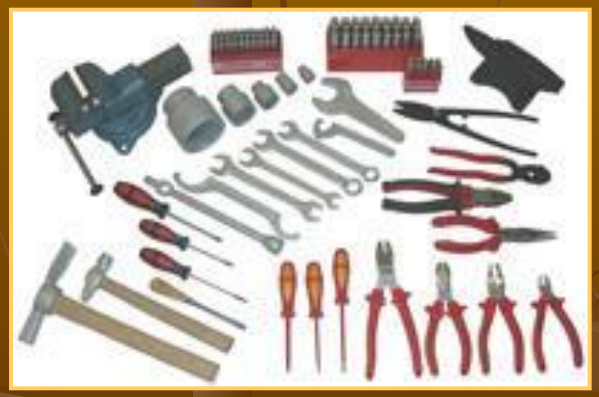

Плотницкие инструменты

в спорте

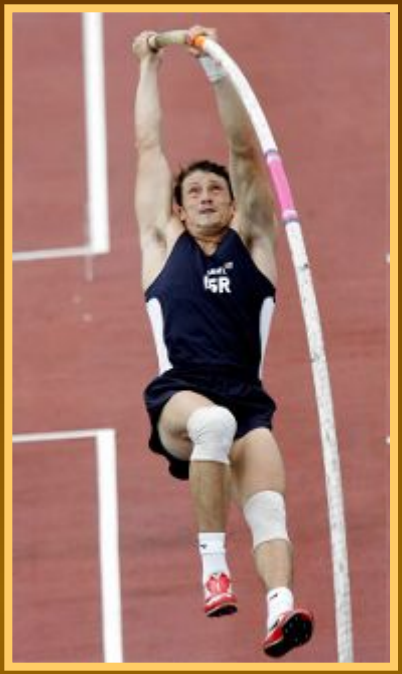

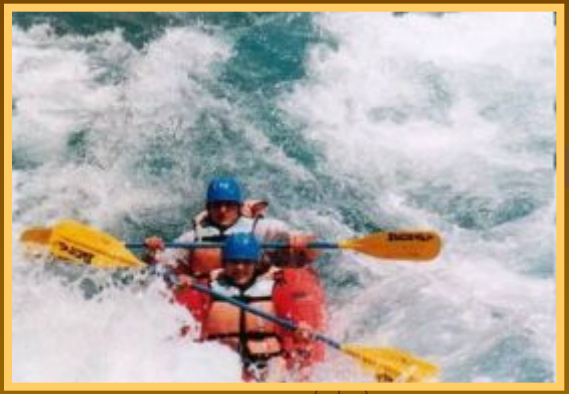

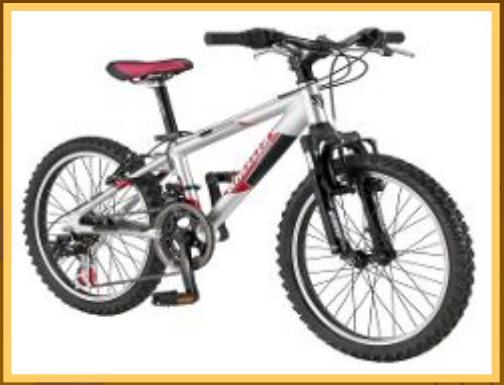

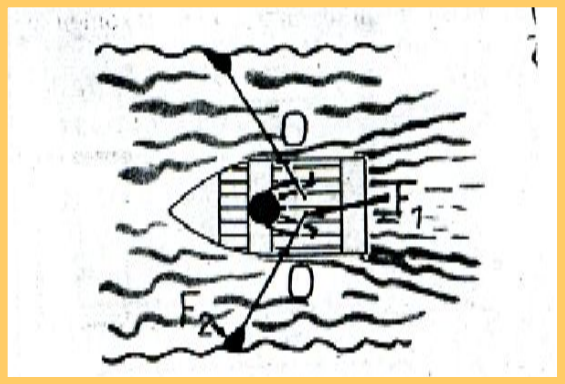

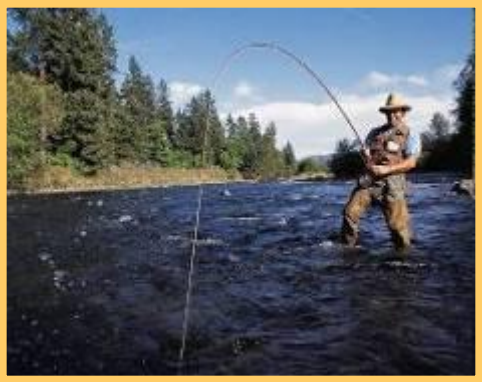

в живой природе

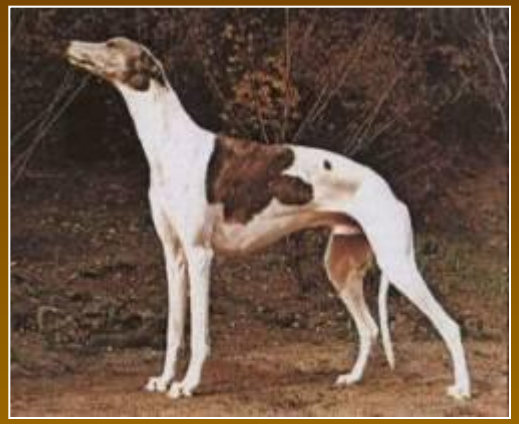

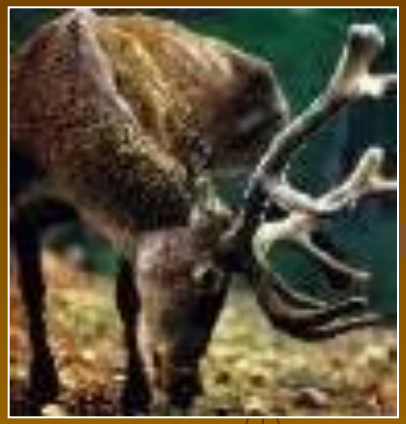

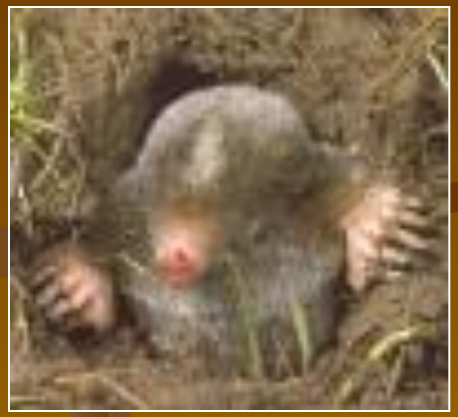

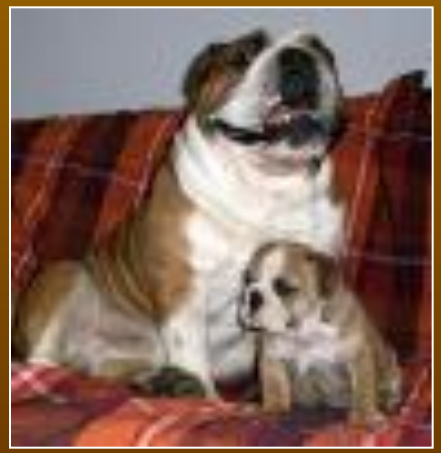

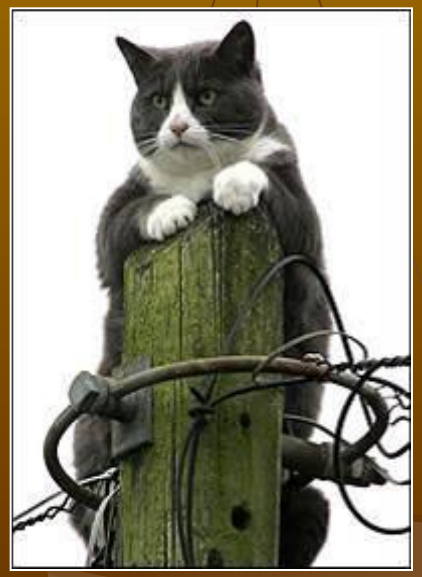

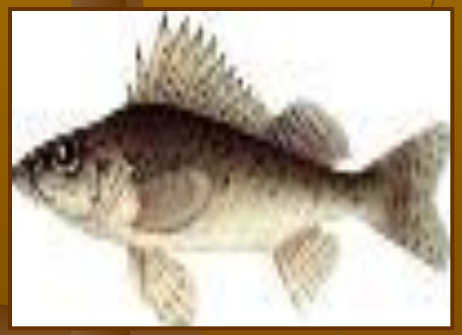

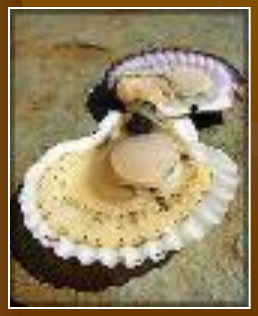

в живой природе

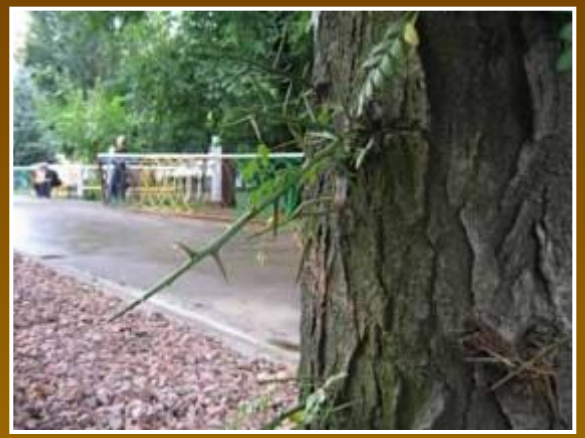

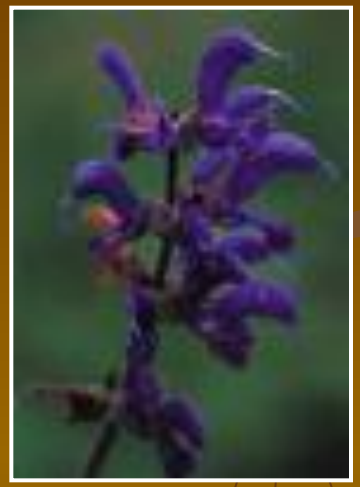

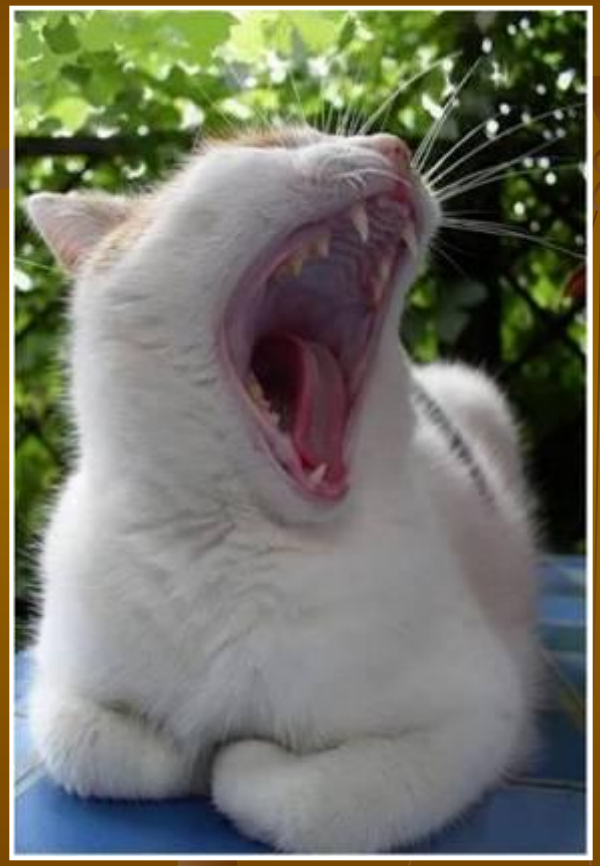

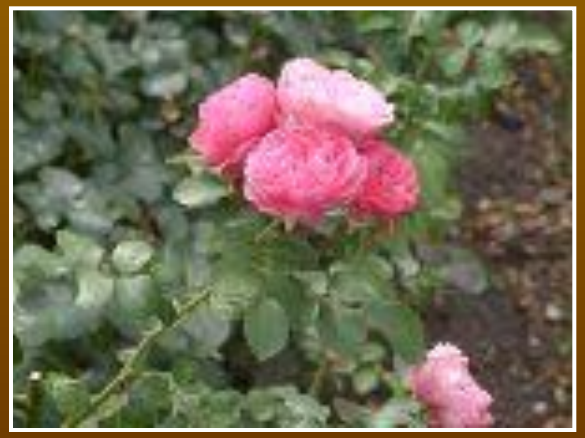

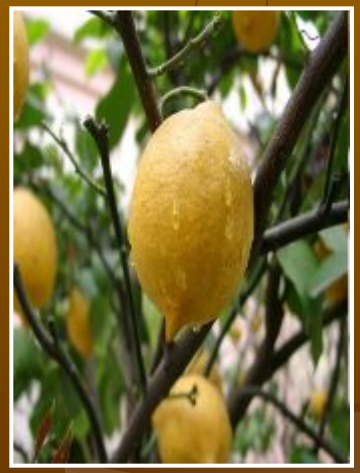

РЫЧАГИ И БЛОКИ
В УСТРОЙСТВЕ ЭКСКАВАТОРА

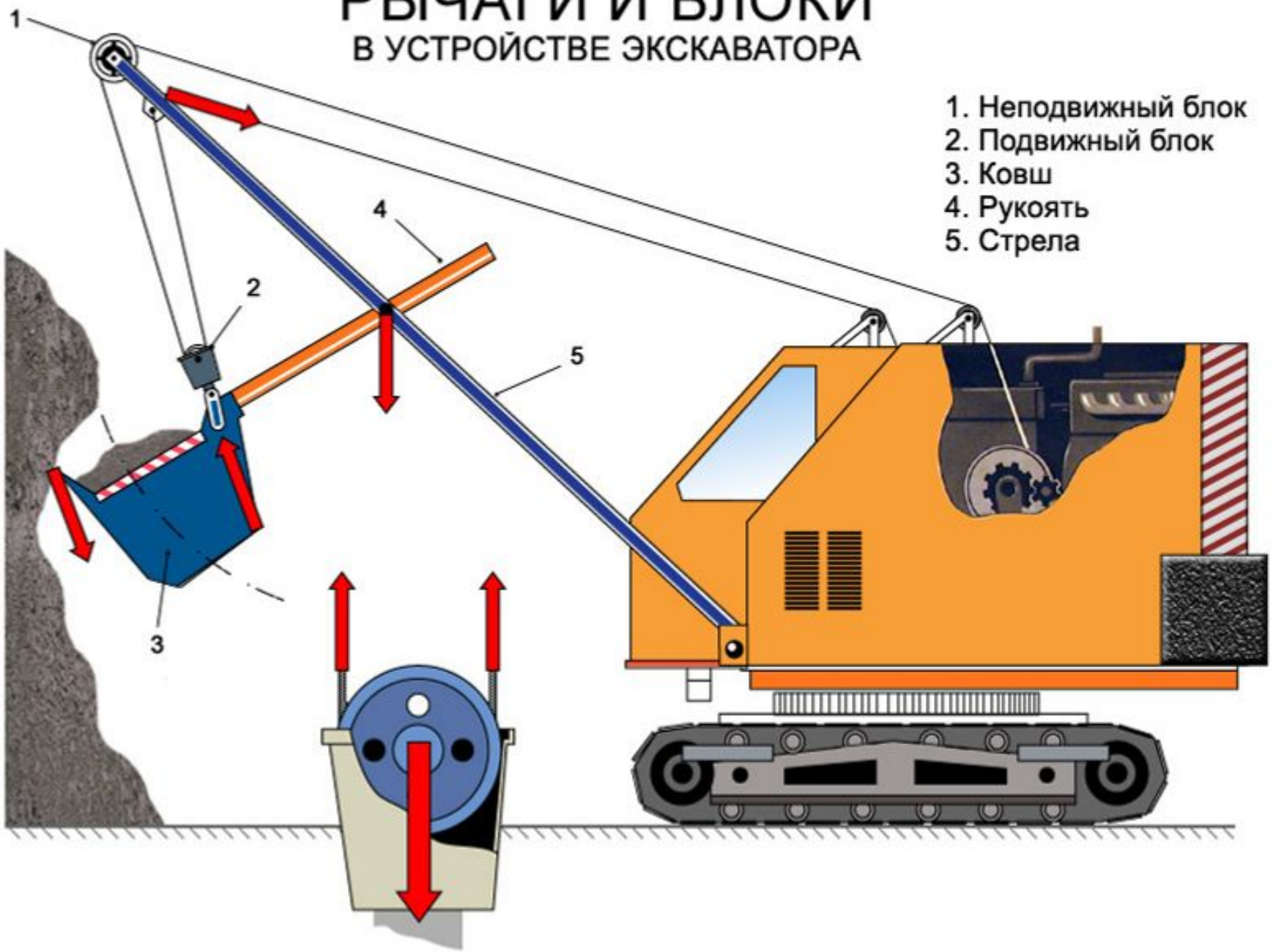

1. Неподвижный блок
2. Подвижный блок
3. Ковш
4. Рукоять
5. Стрела

Наклонная плоскость так же широко применяется человеком

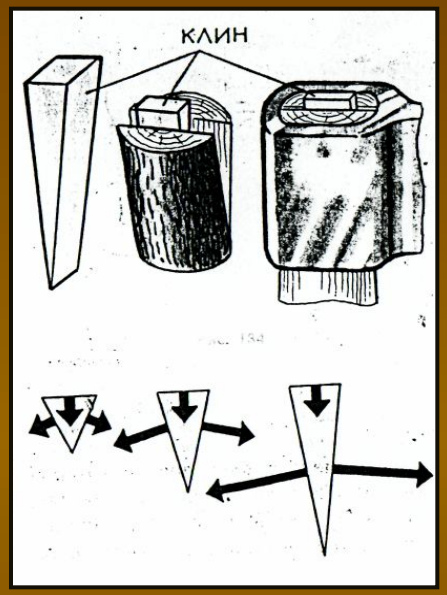

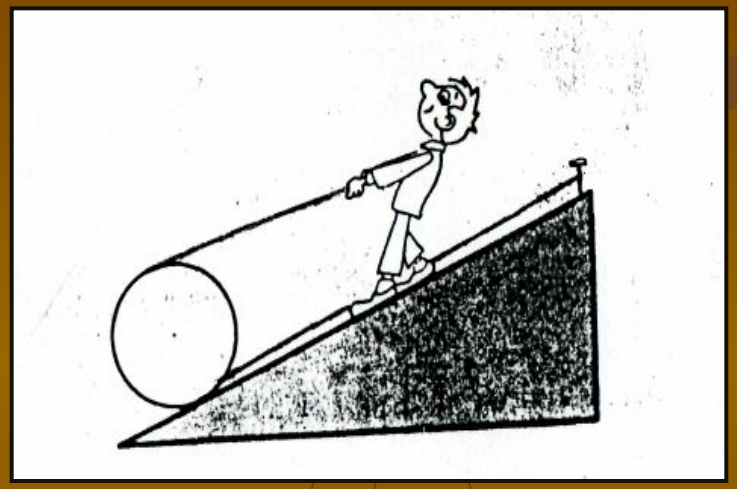

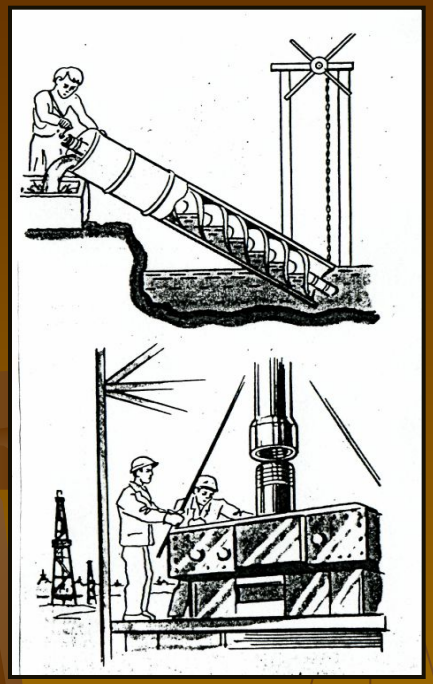

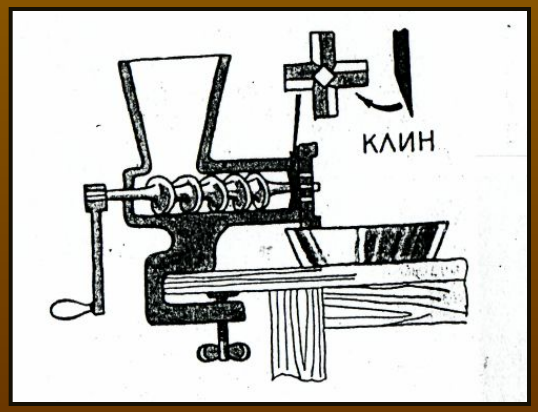

ВИНТ

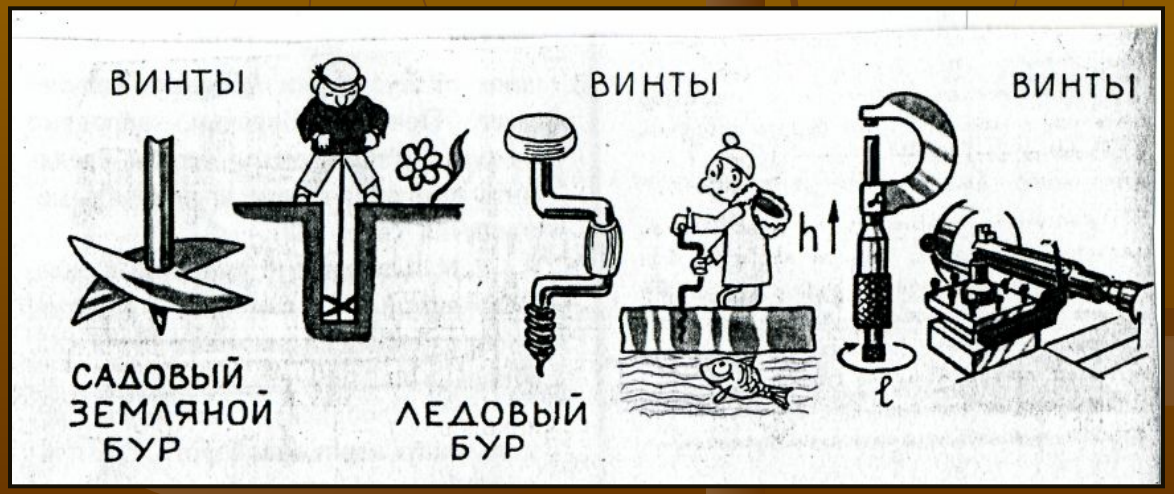

КЛИН

- Человек – это очень сложный организм, система, состоящая из множества рычагов и рычажков различного вида, выполняющих различные функции.

- *Опорно–двигательный аппарат человека можно рассматривать как систему рычагов трех видов :*

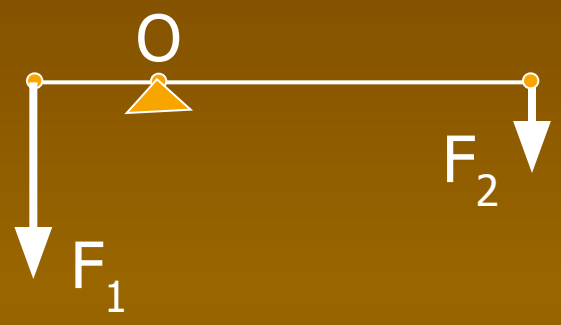

рис. а)

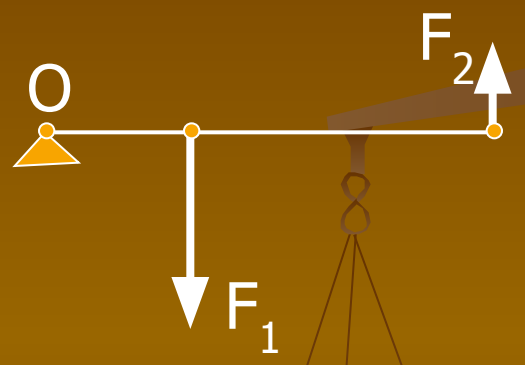

рис. б)

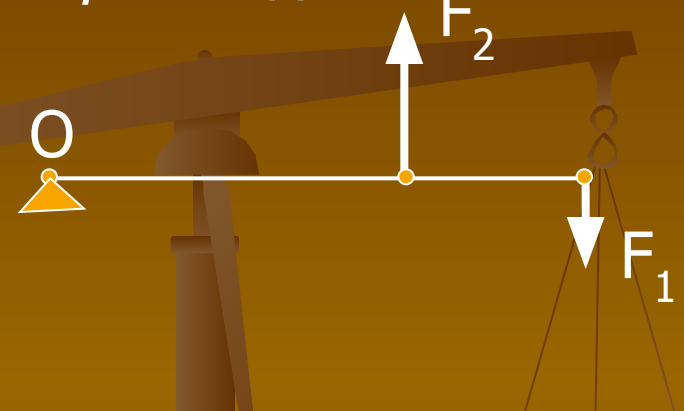

рис. в)

Рычаг силы :

$F_2 < F_1$

выигрыш в силе, но проигрыш в перемещении.

Рычаг скорости :

$F_2 > F_1$

проигрыш в силе за счет выигрыша в перемещении.

Череп как рычаг

Свод стопы

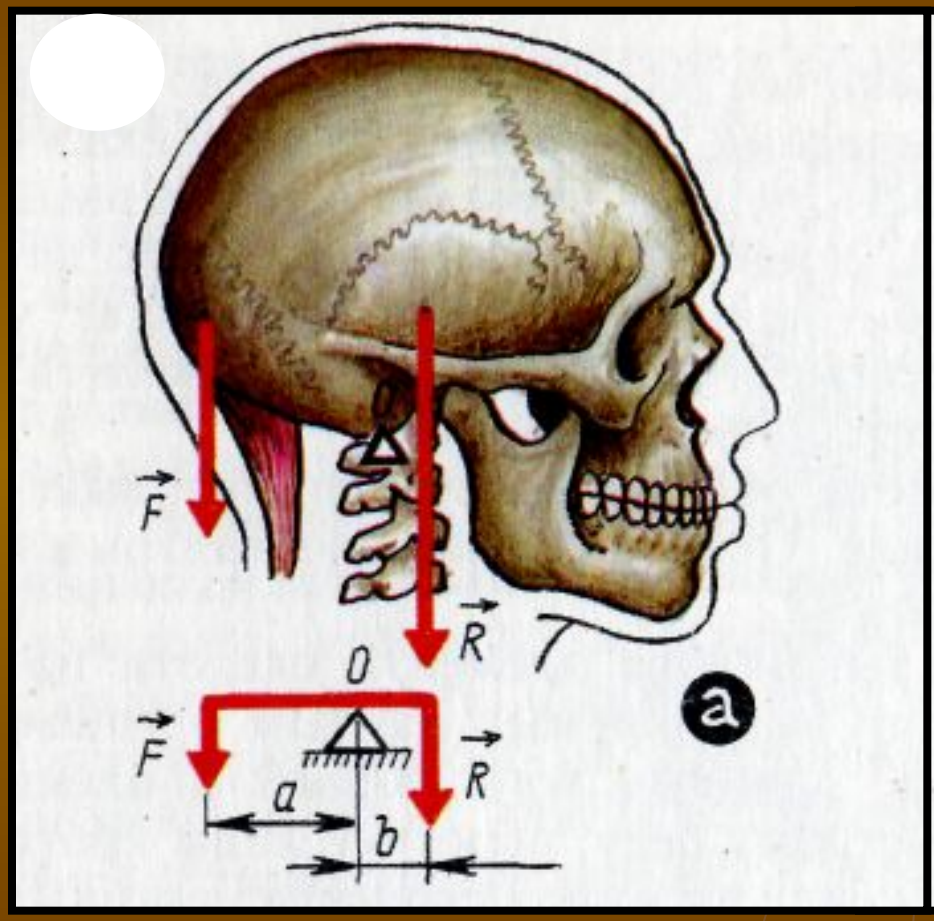

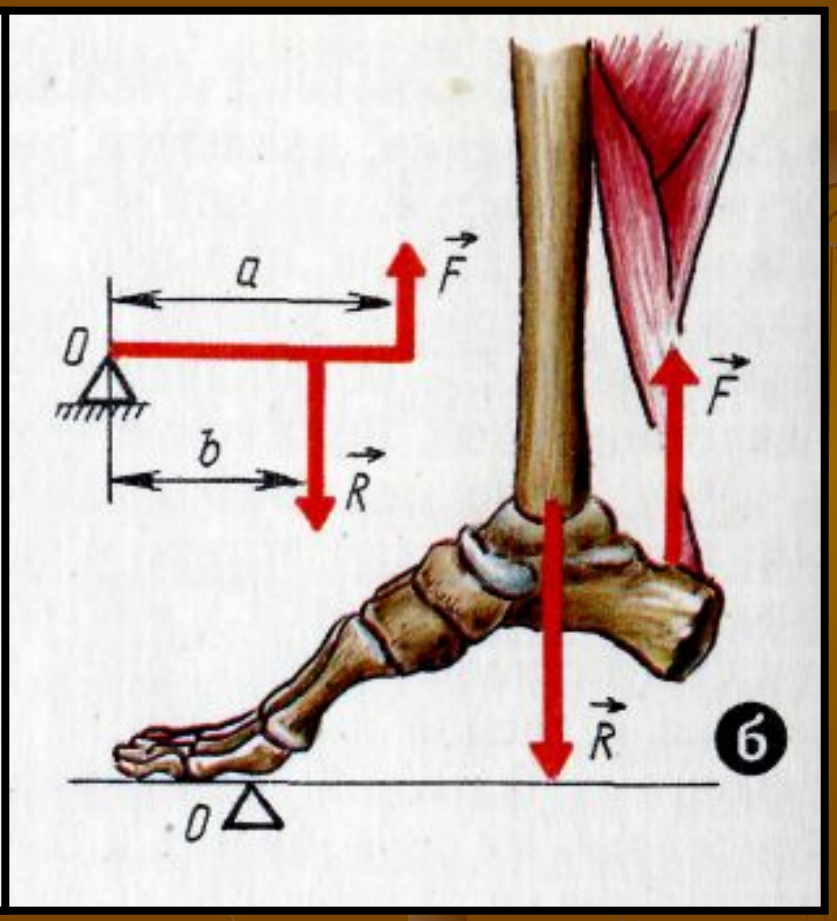

Применение простых механизмов

- в быту
- технике
- живой природе
- музыке
- спорте

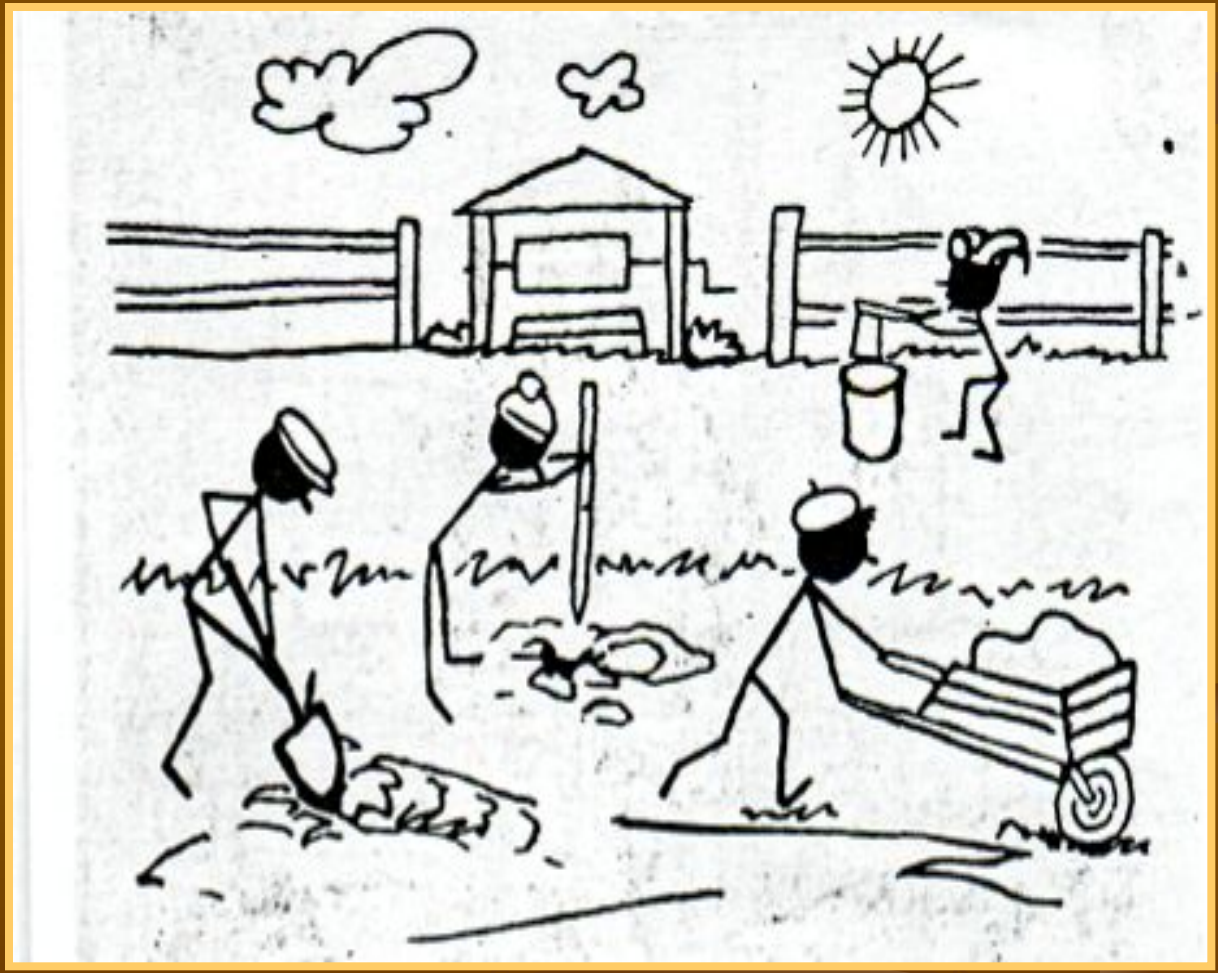

Сколько и какие простые механизмы изображены на рисунке ?

Домашнее задание:

- **Всем**:

§ 58, читать, ответить на вопросы 1 - 3 к параграфу. Упр.30 №№1- 4 - устно, №5 – письменно, стр. 144.

- **Творческое задание:**

I вариант. Приготовить небольшое сообщение или презентацию о применении рычагов.

II вариант. Проблемный вопрос: Подумайте, можно ли используя рычаг, получить выигрыш в работе? А в силе? В пути?

III вариант. Составить кроссворд по данной теме.

Список литературы

1. Перышкин А. В. Физика. 7 кл.: учеб. для общеобразоват. учреждений.- М.: Дрофа, 2009
2. Кац Ц. Б. Биофизика на уроках физики: Кн. для учителя: Из опыта работы.- М.: Просвещение, 1988
3. Балашов М. М. Физика: Учеб. для 7 кл. общеобразоват. учреждений.- М.:Просвещение, 1995
4. Мир физики. Занимательные рассказы о законах физики: Сост. Ю. И. Смирнов. - СПб.: ИКФ «МиМ-Экспресс», 1995
5. Фото с сайтов yandex.ru, rambler.ru
6. www.fizika.ru
7. http://www.all-fizika.com/