Геометрическая оптика

Опорный конспект предназначен для учащихся 11класса общеобразовательной школы

pptcloud.r

Основные вопросы

- Прямолинейное распространение света
- Отражение света
- Преломление света
- Полное отражение
- Линзы
- Оптические приборы

Скорость света

- Астрономический метод измерения скорости света
  1676год О.Ремер (датский ученый)
- Лабораторный метод измерения скорости света
  1849год И.Физо (французский физик)
- Скорость света в вакууме 300 000 км/с

Астрономический метод

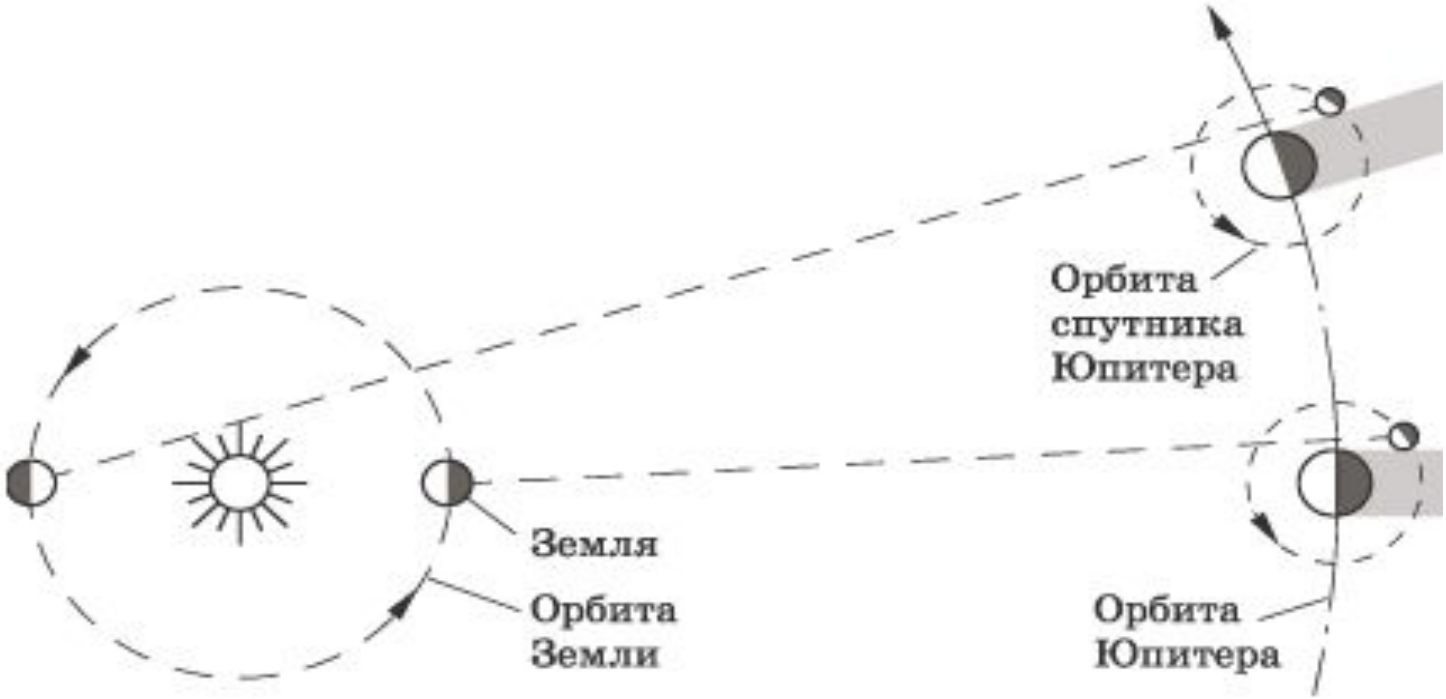

Лабораторный метод

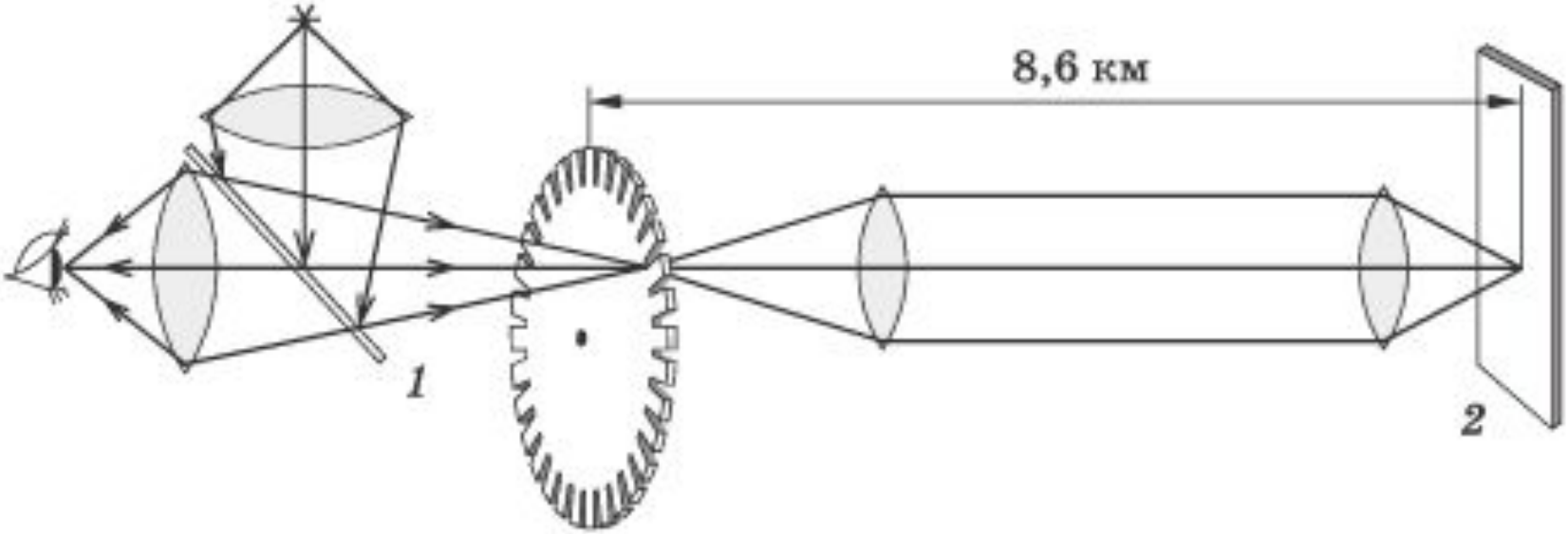

Геометрическая оптика изучает законы распространения световой энергии в прозрачных средах на основе представления о световом луче

- Световой луч - линия , указывающая направление распространения световой энергии
- Прямолинейное распространение света происходит в однородной среде

Прямолинейное распространение света

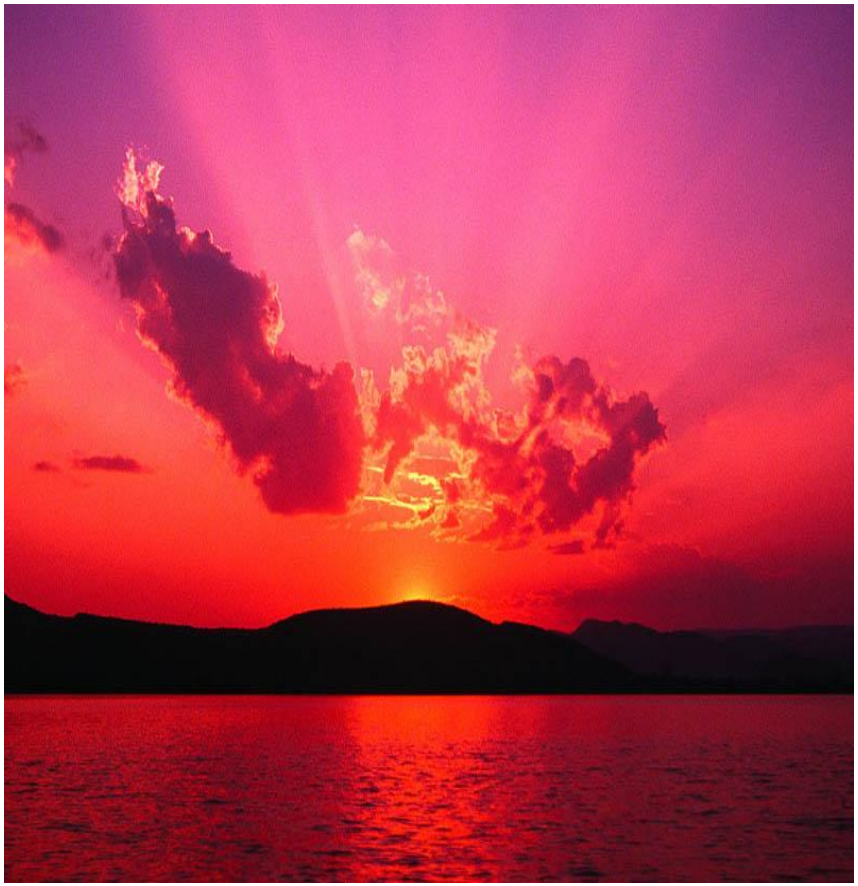

в однородной прозрачной среде свет распространяется прямолинейно, то есть световые лучи в такой среде представляют собой прямые линии.

Образование тени и полутени

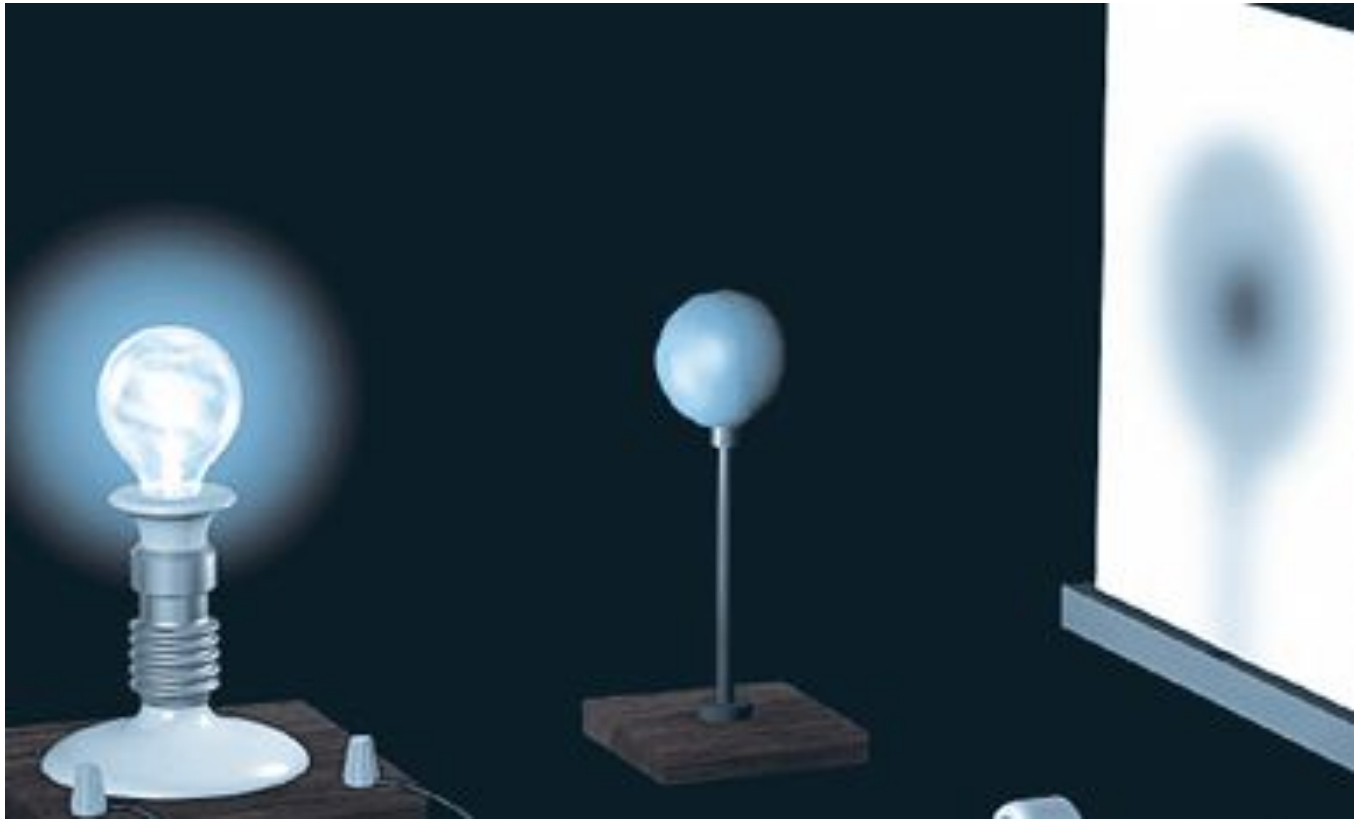

Образование тени

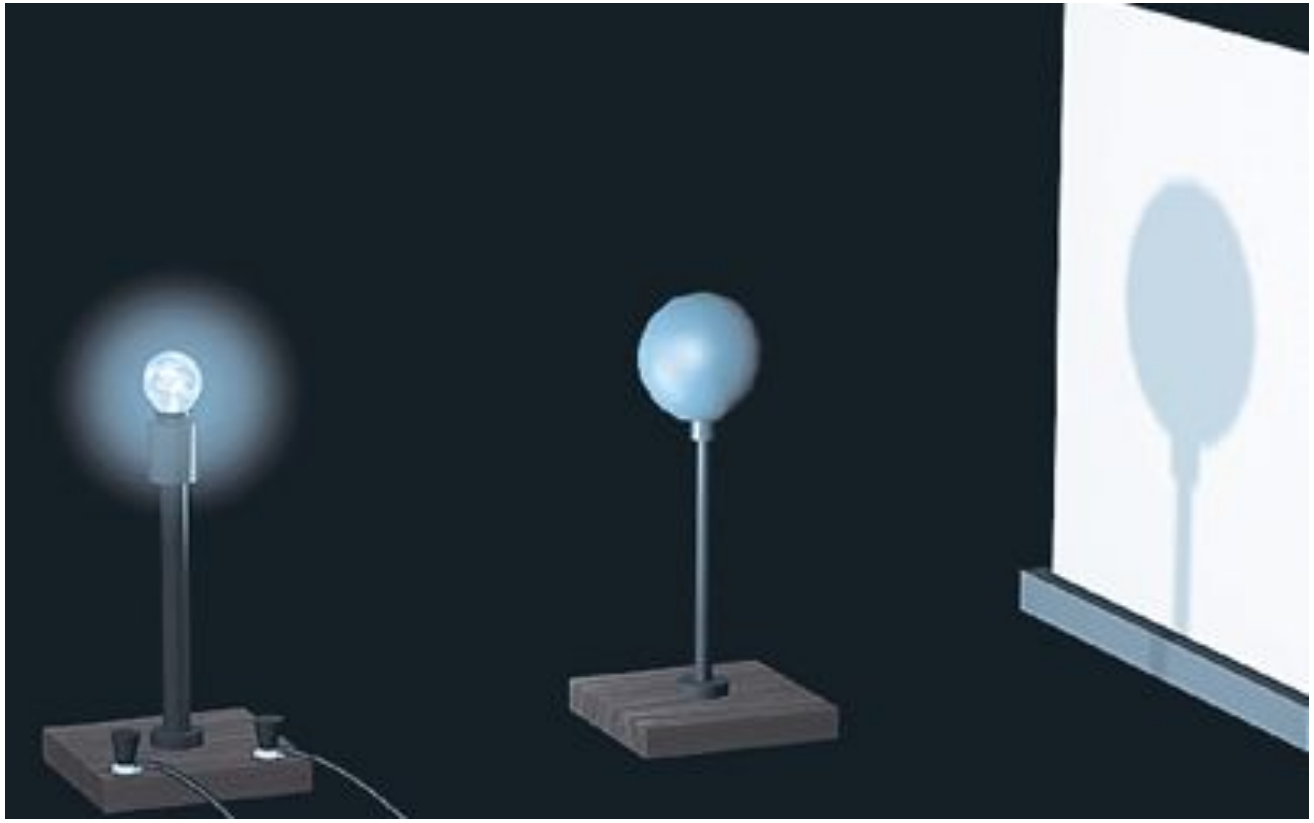

Образование тени и полутени (ход лучей)

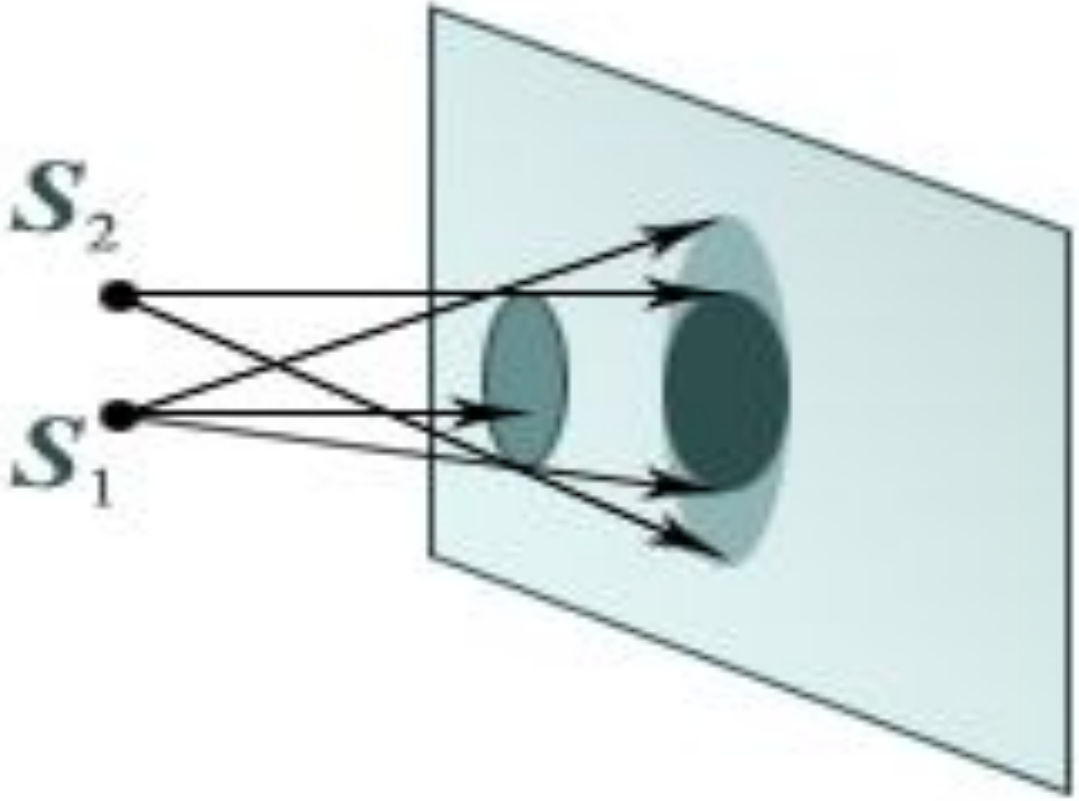

Отражение света

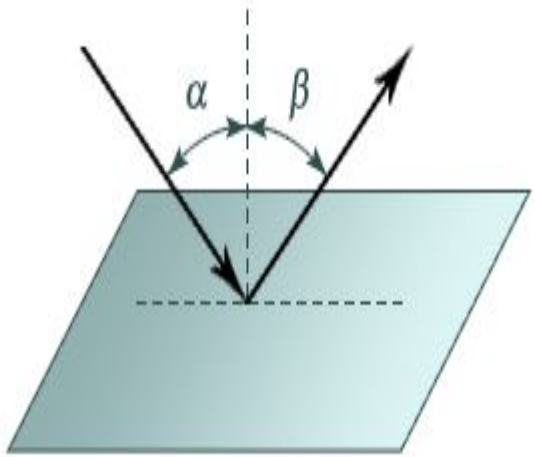

Закон отражения света

- Луч падающий, луч отраженный и перпендикуляр лежат в одной плоскости
- Угол падения равен углу отражения

$$\angle\alpha = \angle\beta$$

Преломление света

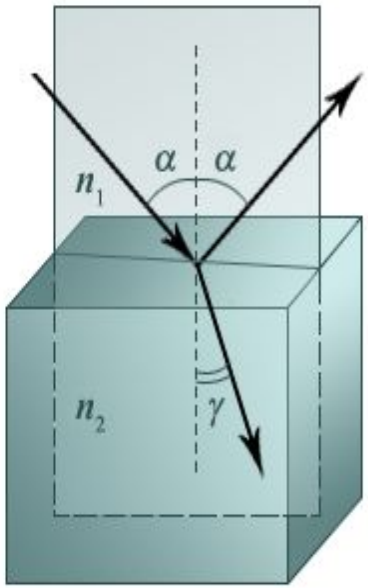

Закон преломления света

Луч падающий, луч преломленный и перпендикуляр лежат в одной плоскости

$$\frac{\sin\alpha}{\sin\beta} = \frac{n_2}{n_1}$$

Полное отражение

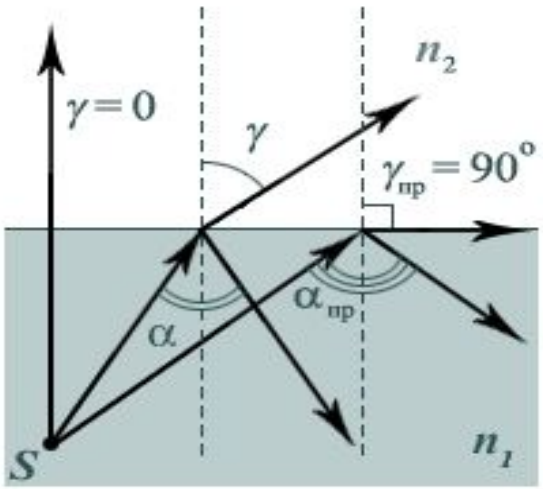

$$\frac{\sin\alpha}{\sin\beta} = \frac{n_2}{n_1}$$

$$\sin\beta = 1$$

$$\angle\beta = 0$$

Угол полного отражения

$$\alpha_0 = \arcsin\frac{n_2}{n_1}$$

$$(n_2 < n_1)$$

Линзы

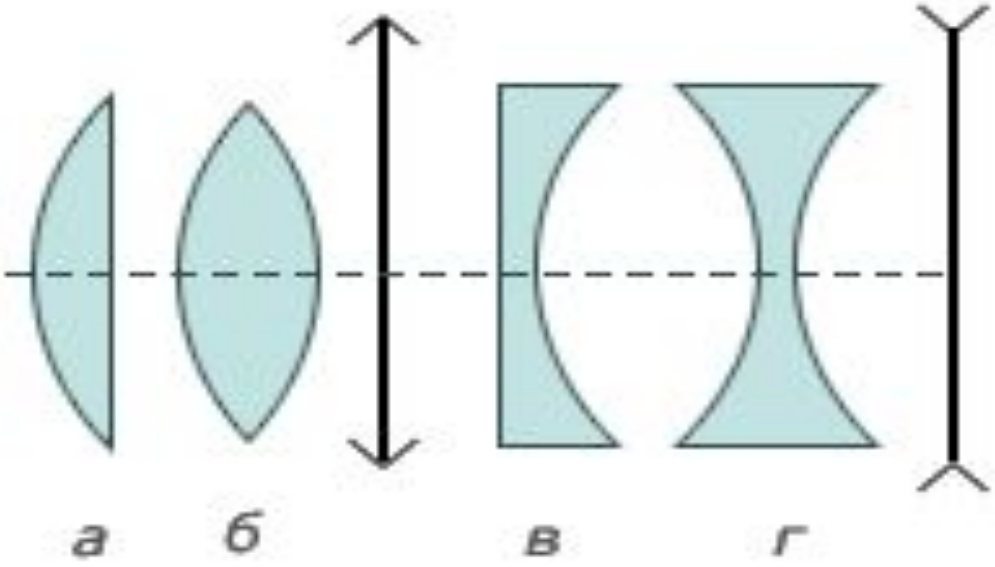

- Собирающие линзы (а,б)
- Рассеивающие линзы (в,г)

Ход лучей в тонкой линзе

- Собирающей линзе (а)
- Рассеивающей линзе (б)

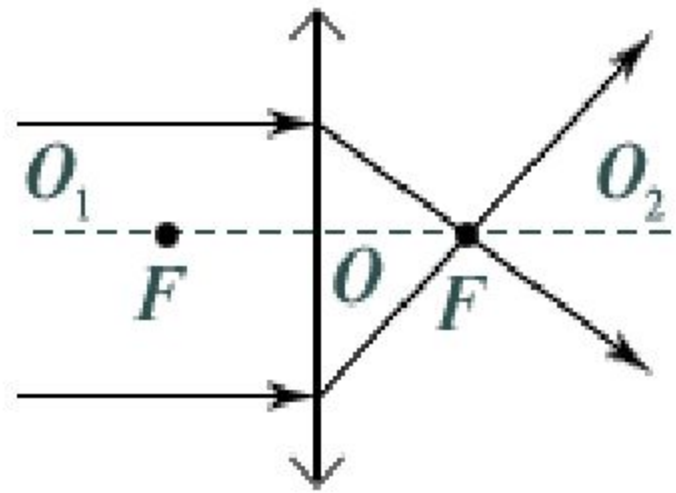

а

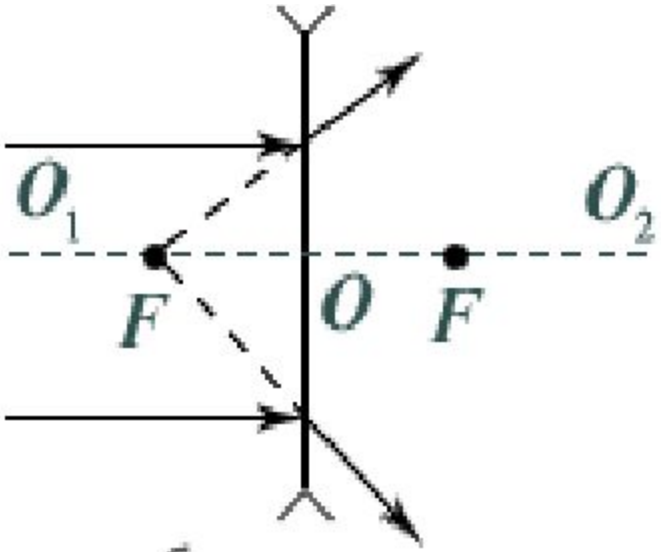

б

Построение изображений

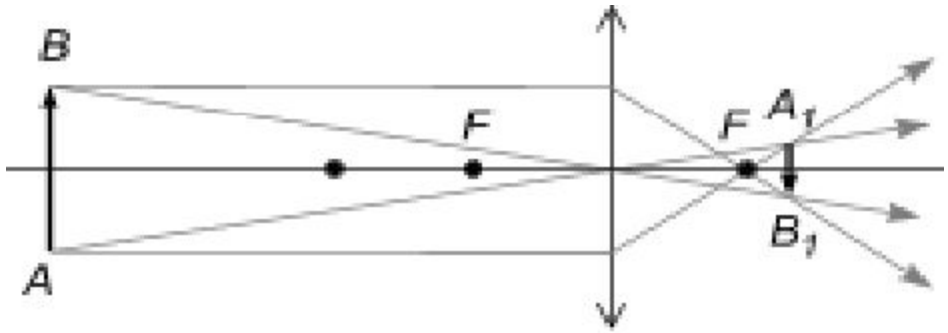

а

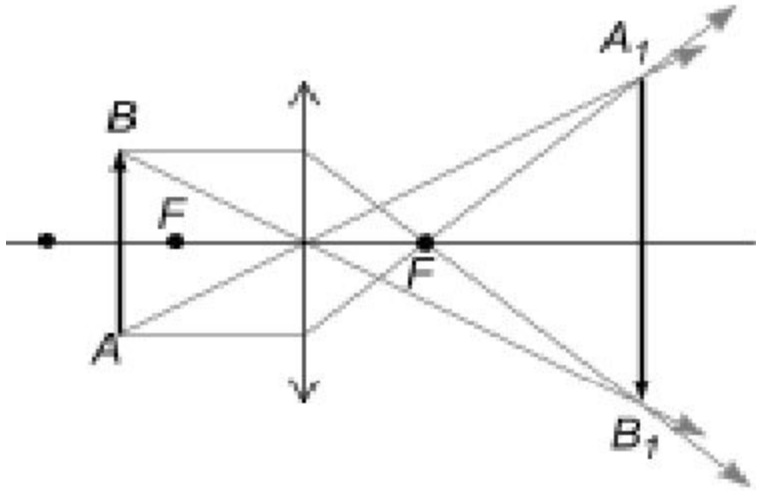

б

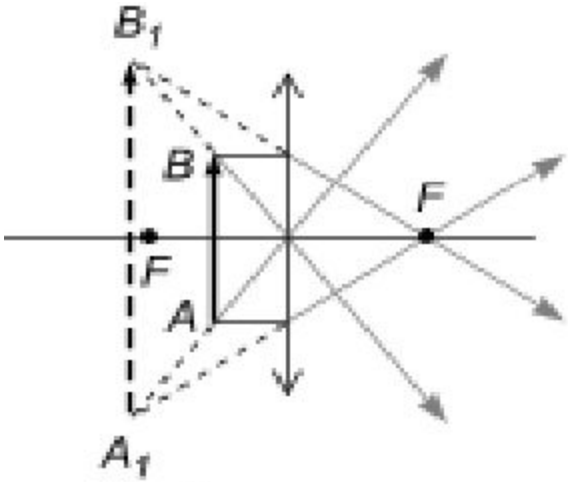

в

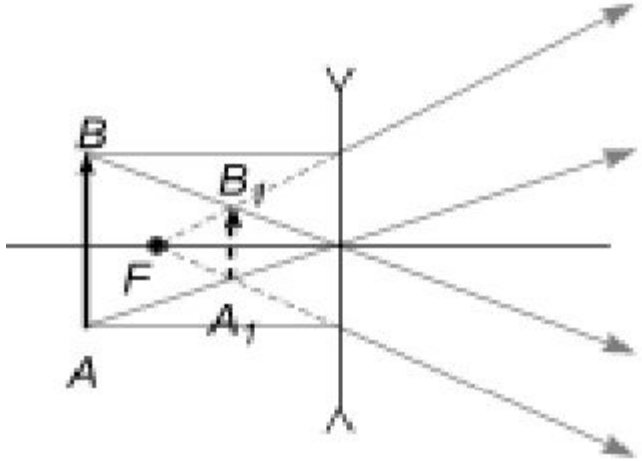

г

Величины

- Оптическая сила линзы
- $D=1/F$
- 1дптр = 1/м
- Линейное увеличение линзы
- $\Gamma = f / d$

Использовать при решении задач

Если изображение:

-мнимое $f < 0$

-действительное $f > 0$

Если линза :

-собирающая $F > 0$

-рассеивающая $F < 0$

- F - фокусное расстояние линзы
- f - расстояние от линзы до изображения
- d - расстояние от предмета до линзы

Формула тонкой линзы

$$\frac{1}{d} + \frac{1}{f} = \frac{1}{F}$$

F - фокусное расстояние линзы

f - расстояние от линзы до изображения

d - расстояние от предмета до линзы

Оптические приборы

- Фотоаппарат (1837)
- Проекционный аппарат
- Микроскоп
- Телескоп

Фотоаппарат

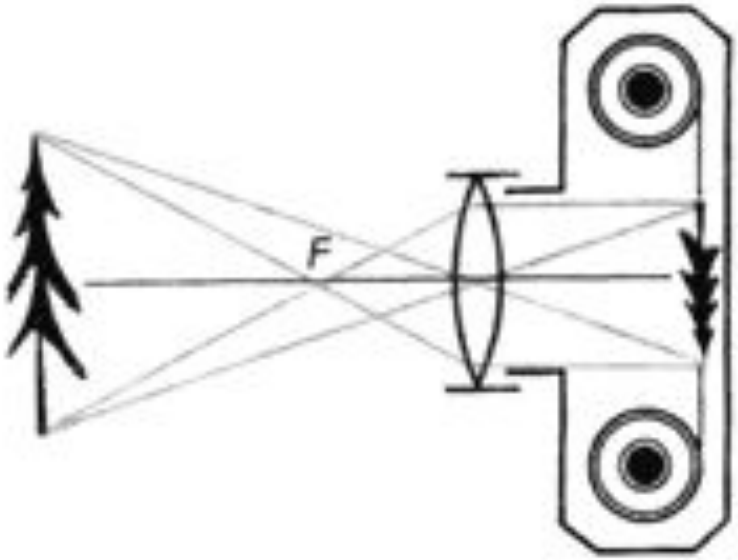

Проекционный аппарат

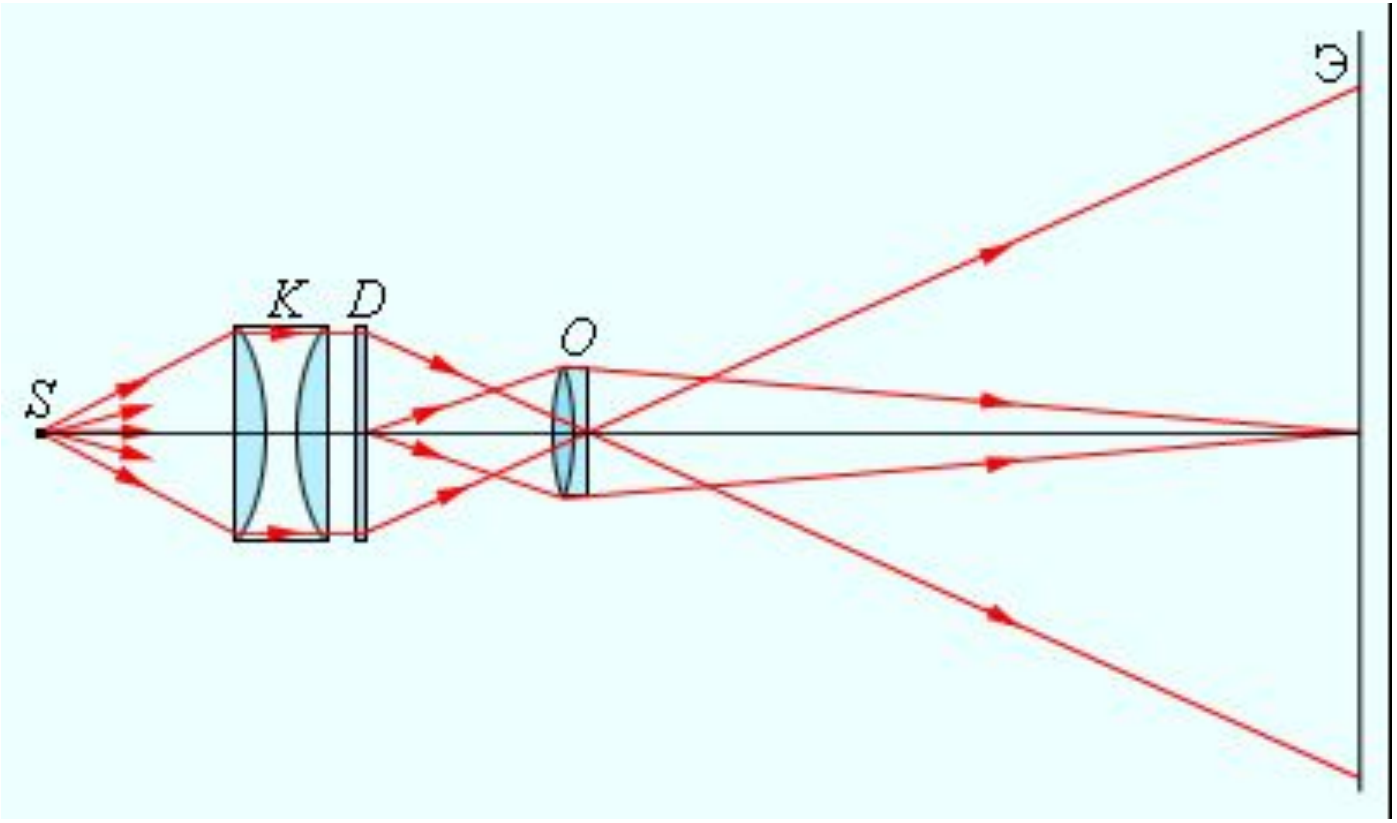

Микроскоп

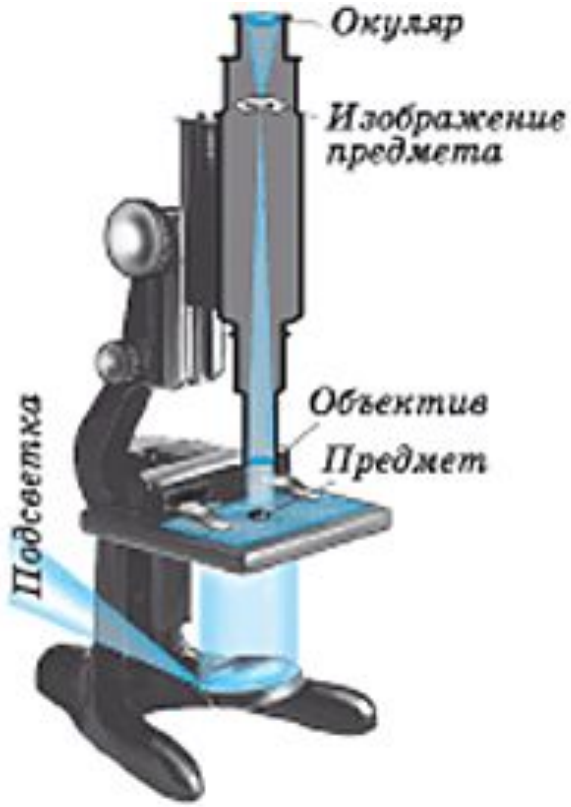

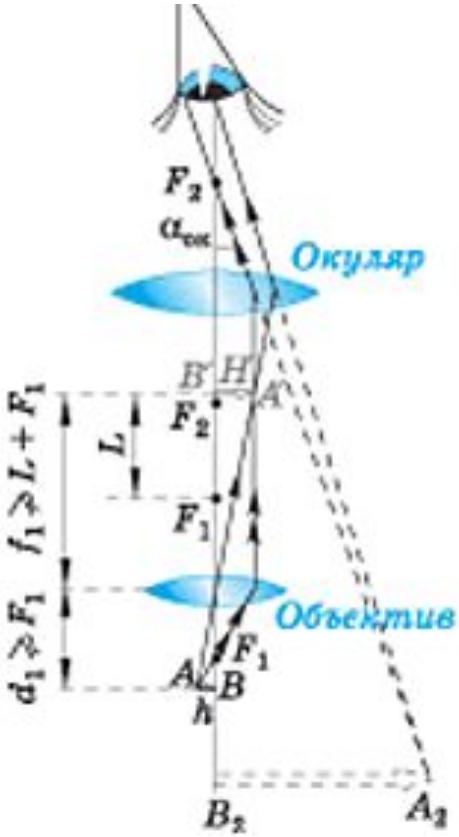

Окуляр
Изображение предмета
Объектив
Предмет
Подсветка

Окуляр
Объектив
F_2
$\alpha_{ок}$
B'
H
A'
F_2
L
F_1
$f_1 \geqslant L + F_1$
$d_1 \geqslant F_1$
F_1
A
B
h
B_2
A_2

Телескоп

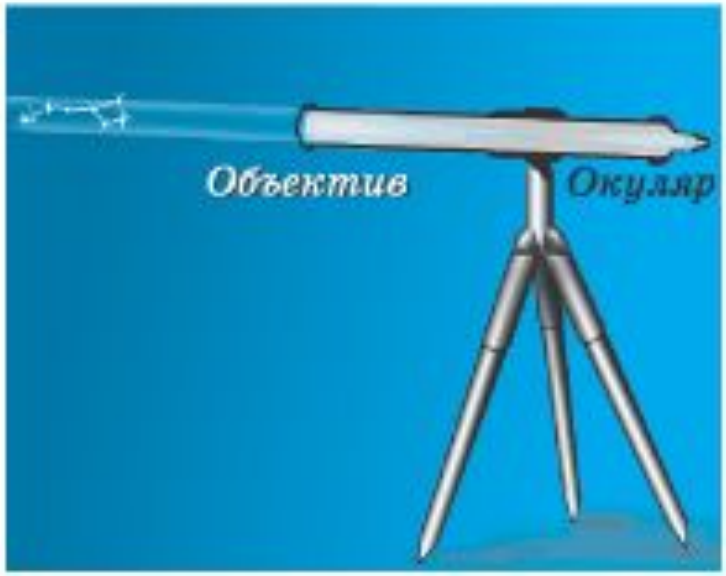

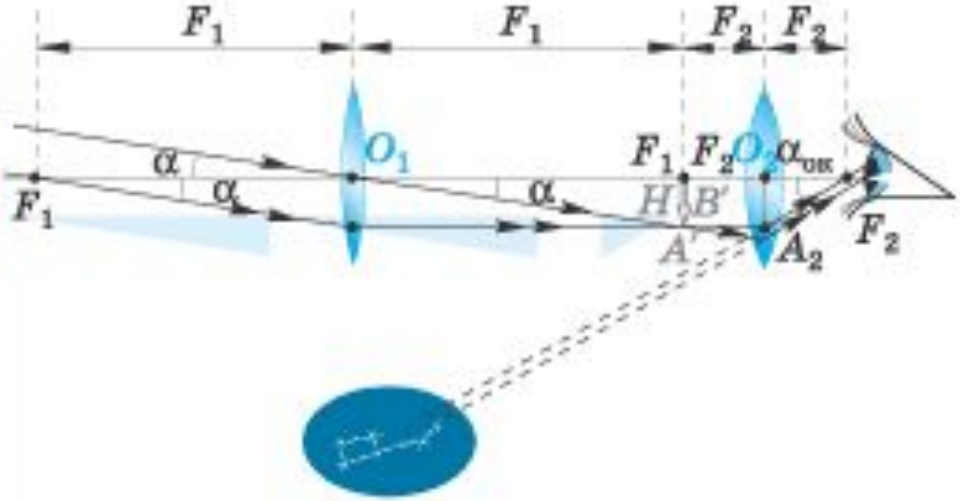

Тестовые задания

1. Угол падения 30° Чему равен угол между лучом падающим и отраженным

А) 30°

Б) 60°

2. Как изменится угол между падающим на плоское зеркало и отраженным лучами при увеличении угла падения на 10^0

А) увеличится на 10^0

Б) увеличится на 20^0

В) не изменится

дальше

Тестовые задания

1. Наблюдатель смотрит сверху вниз на поверхность воды в водоеме глубиной 1м.Кажущаяся глубина водоема …

А) …меньше 1м
Б)…больше 1м

2. Луч света падает на поверхность воды под углом 30^0 к горизонту. Найдите угол преломления луча. Для воды показатель преломления n = 4/3.

А) 60^0
Б) 30^0
В)41^0

дальше

Тестовые задания

1 При переходе светового луча из воды в воздух полное отражение будет наблюдаться, если:

А) угол падения меньше предельного угла отражения

Б) угол падения больше предельного угла отражения

2 Показатели преломления относительно воздуха для воды, стекла и алмаза соответственно равны 1,33; 1,5; 2,42. В каком из этих веществ предельный угол полного отражения при выходе в воздух имеет максимальное значение?

А) в воде

Б) в стекле

В) в алмаз

дальше

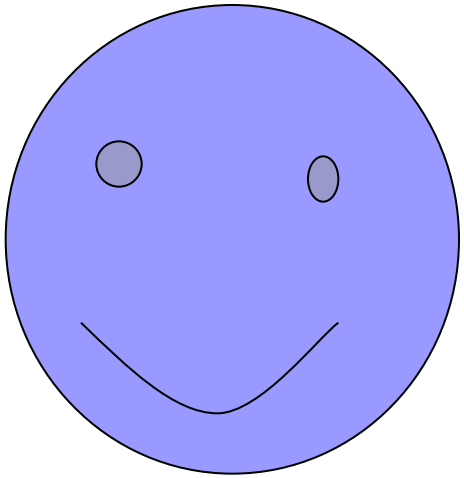

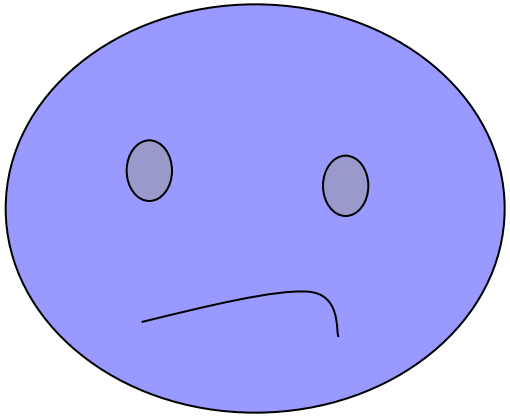

Тестовые задания

1.Чтобы получить мнимое, прямое изображение в собирающей линзе, предмет надо расположить:

А) между фокусом линзой

Б) в двойном фокусе линзы

?

2.На каком расстоянии от линзы получается изображение данного предмета? Если предмет расположен на расстоянии 0,15м от рассеивающей линзы с фокусным расстоянием 0,3м.

А) -0,3м

Б) 0,1м

?

◀

конец

Презентацию составила :
Ефимовских А.В. учитель физики МОУ «СОШ №48»

Литература:

CD:

1.Открытая физика.Часть2. Под редакцией профессора МФТИ С.М.Козела. Физикон

2. 1С. Наглядные пособия по физике.