Свободное падение тел

ОПРЕДЕЛЕНИЕ:

- ***Свободным падением*** тел называют падение тел на Землю под действием силы тяжести в отсутствие сопротивления воздуха (в пустоте).

Обозначение:

- Ускорение, с которым падают на Землю тела, называется ***ускорением свободного падения***. Вектор ускорения свободного падения обозначается символом $\vec{g}$ он направлен по вертикали вниз.

Ускорение свободного падения на различных широтах:

- В различных точках земного шара в зависимости от географической широты и высоты над уровнем моря числовое значение g оказывается неодинаковым, изменяясь примерно от 9,83 м/с ² на полюсах до 9,78 м/с² на экваторе. На широте Москвы g = 9,81523 м/с². Обычно, если в расчетах не требуется высокая точность, то принимают числовое значение g у поверхности Земли равным 9,8 м/с² или даже 10 м/с².

Аналогия между формулами равноускоренного движения и свободным падением

- $\vec{\upsilon} = \vec{\upsilon_0} + \vec{a}t$
- $\vec{s} = \vec{\upsilon_0}t + \frac{\vec{a}t^2}{2}$

- $\vec{\upsilon} = \vec{\upsilon_0} + \vec{g}t$
- $\vec{s} = \vec{\upsilon_0}t + \frac{\vec{g}t^2}{2}$

Движение тела вертикально вниз:

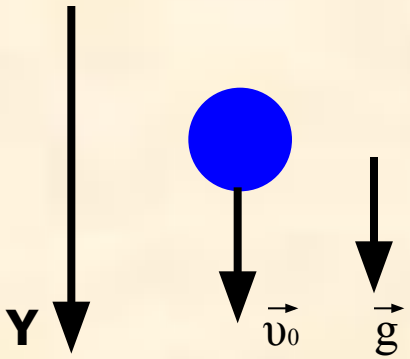

- $\vec{\upsilon} = \vec{\upsilon}_0 + \vec{g}t$
- Переходим к проекциям на ось Y:

  $\upsilon = \upsilon_0 + gt$
- Если начальная скорость тела $\upsilon_0 = 0$, то $\upsilon = gt$
- $\vec{s} = \vec{\upsilon}_0 t + \frac{\vec{g}t^2}{2}$
- $s = \upsilon_0 t + \frac{gt^2}{2}$

Движение тела вертикально вверх:

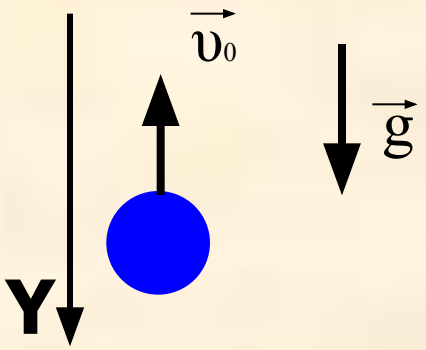

- $\vec{\upsilon} = \vec{\upsilon}_0 + \vec{g}t$
- Переходим к проекциям на ось Y:

  $-\upsilon = -\upsilon_0 + gt$ или

  $\upsilon = \upsilon_0 - gt$
- Если начальная скорость тела $\upsilon_0 = 0$, то

  $\upsilon = -gt$
- $\vec{s} = \vec{\upsilon}_0 t + \frac{\vec{g}t^2}{2}$
- $s = \upsilon_0 t - \frac{gt^2}{2}$

Задача 1:

При свободном падении первое тело находилось в полете в два раза больше времени, чем второе. Сравнить конечные скорости тел и их перемещения.

Задача 2:

Тело брошено вертикально вверх с начальной скоростью 30 м/с. Через какой промежуток времени оно будет на высоте 25 м?

Задача 3:

Сколько времени падал бы груз с высоты Останкинской телебашни (540 м)? Какова бы была его скорость в момент падения?

Итоговое обобщение:

1. Какое движение называют свободным падением?
2. Является ли свободное падение равноускоренным движением?
3. Какими формулами описывается свободное падение тел?
4. Одинаково ли ускорение свободного падения в различных точках земного шара?

Домашнее задание

- §13, упр.13