Д/з

§4,5,6. упр. 1,2,3

Теплопроводность
Конвекция
Излучение

Теплопроводность

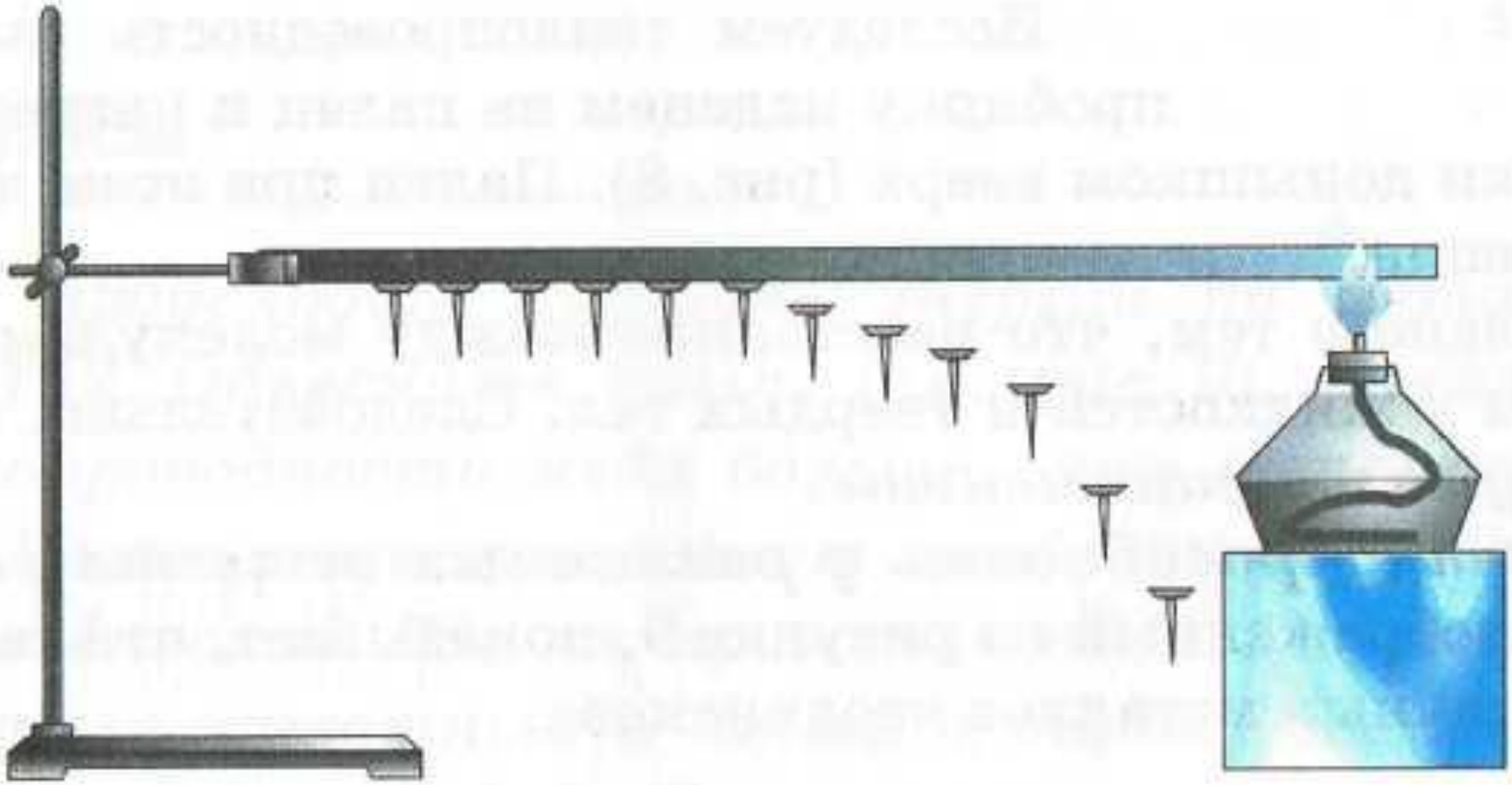

Рис. 6

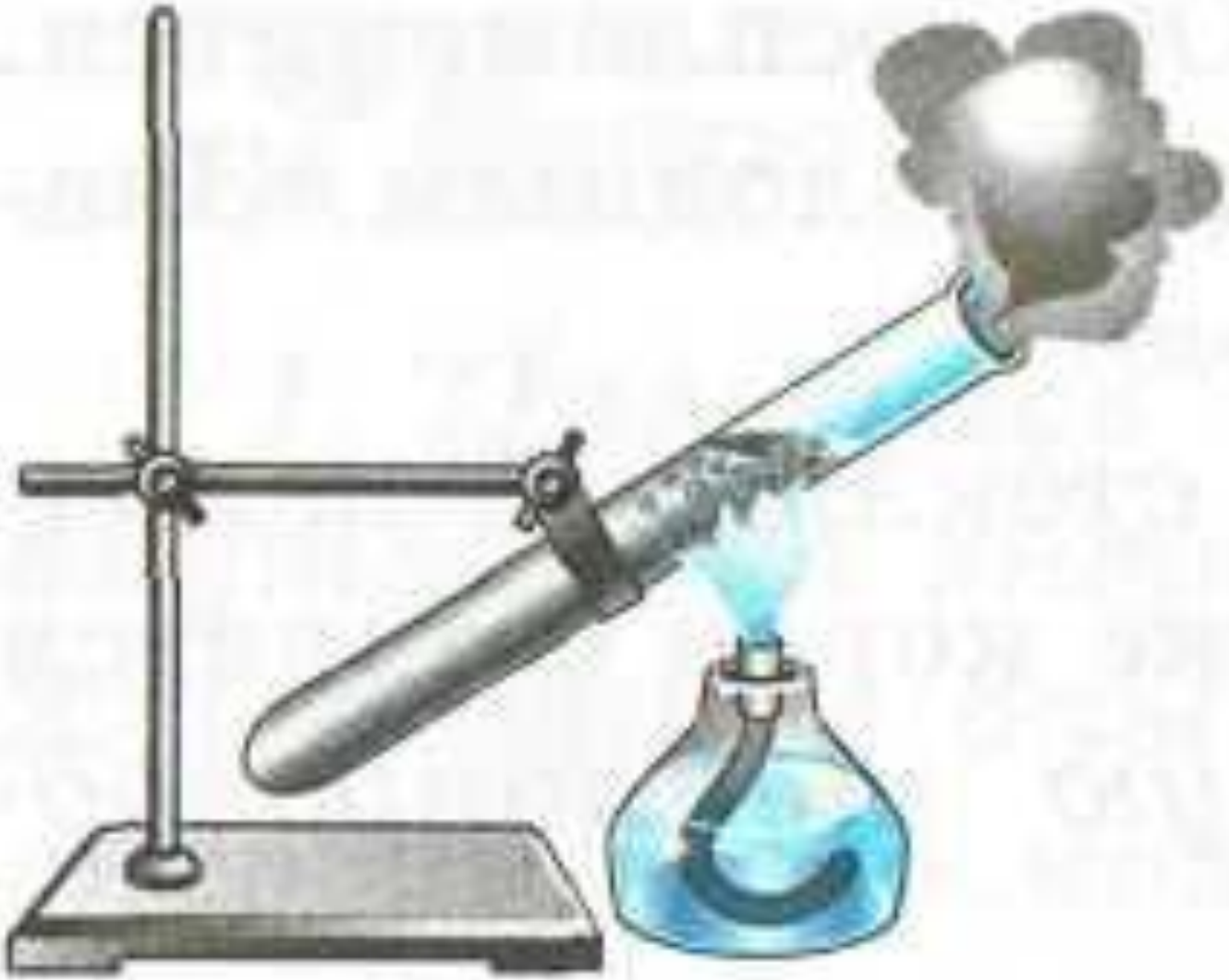

Рис. 7

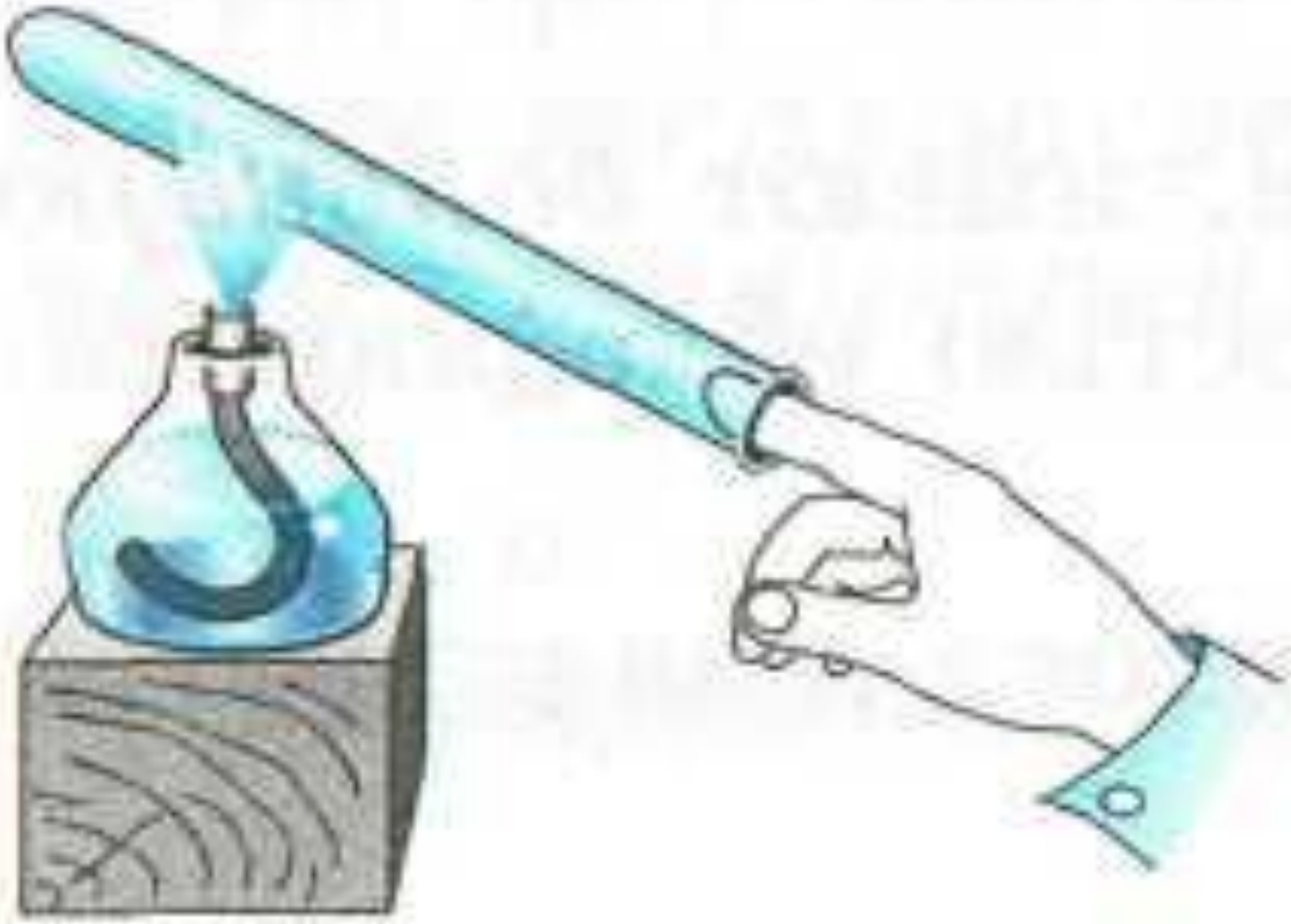

Рис. 8

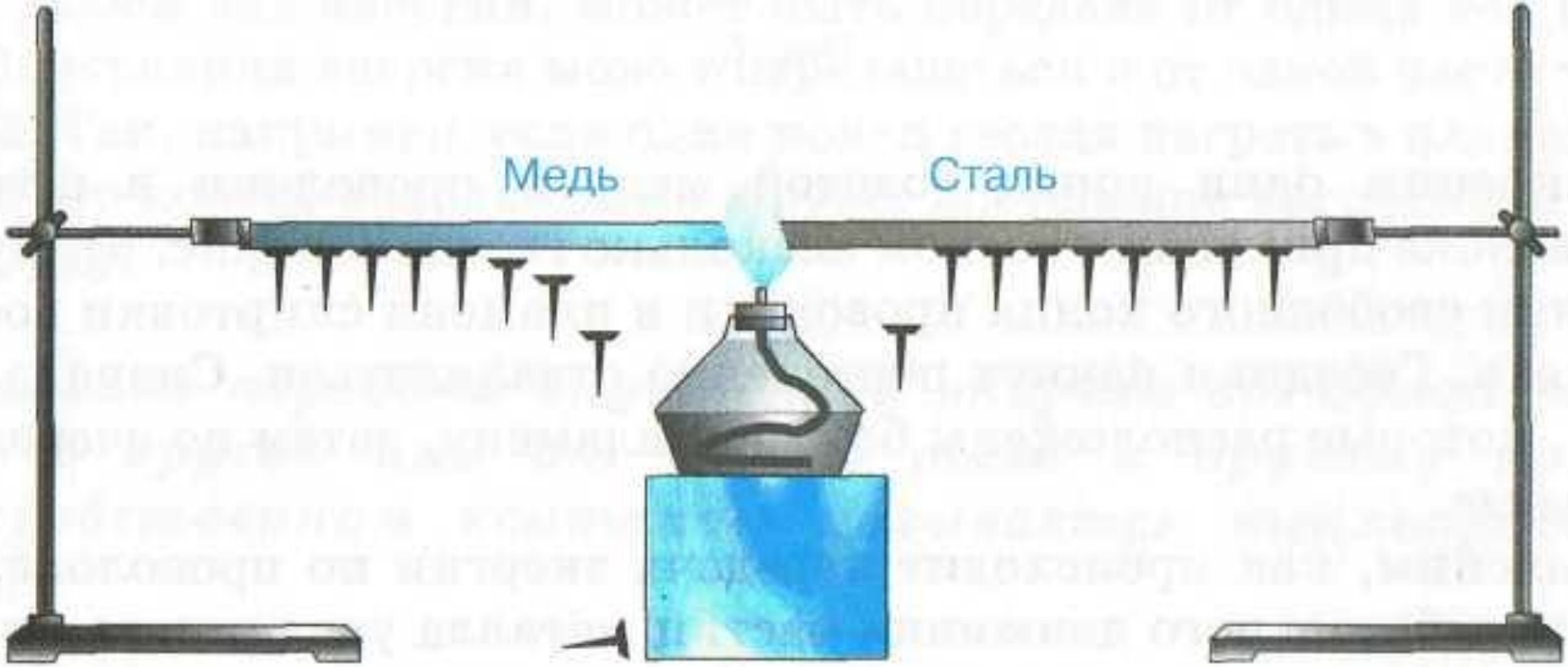

Рис. 9

Конвекция

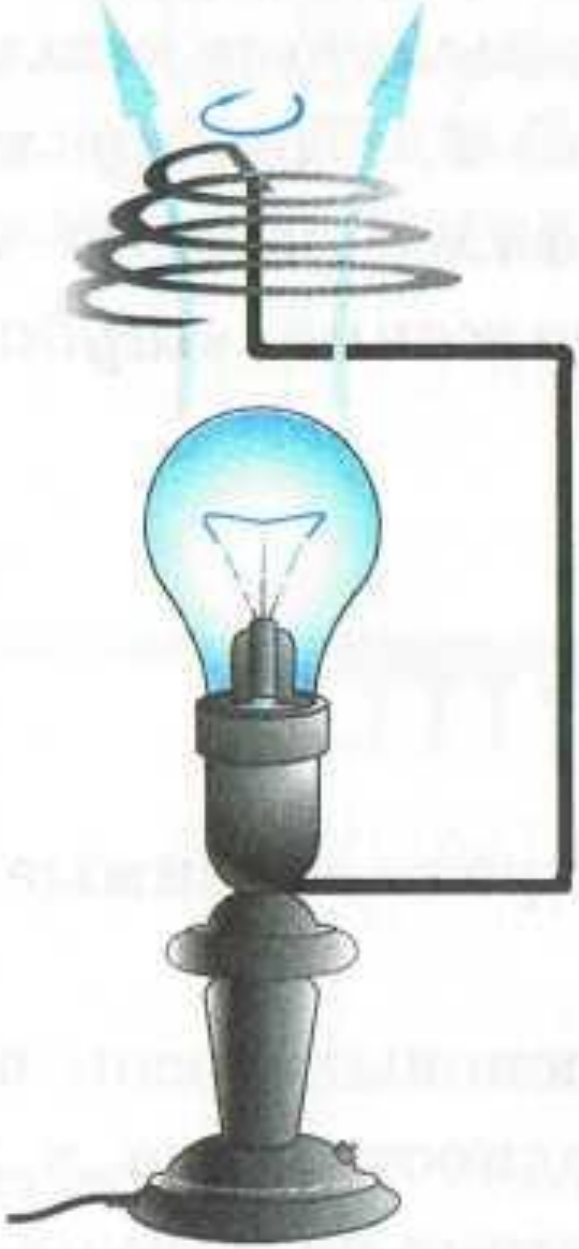

Рис. 10

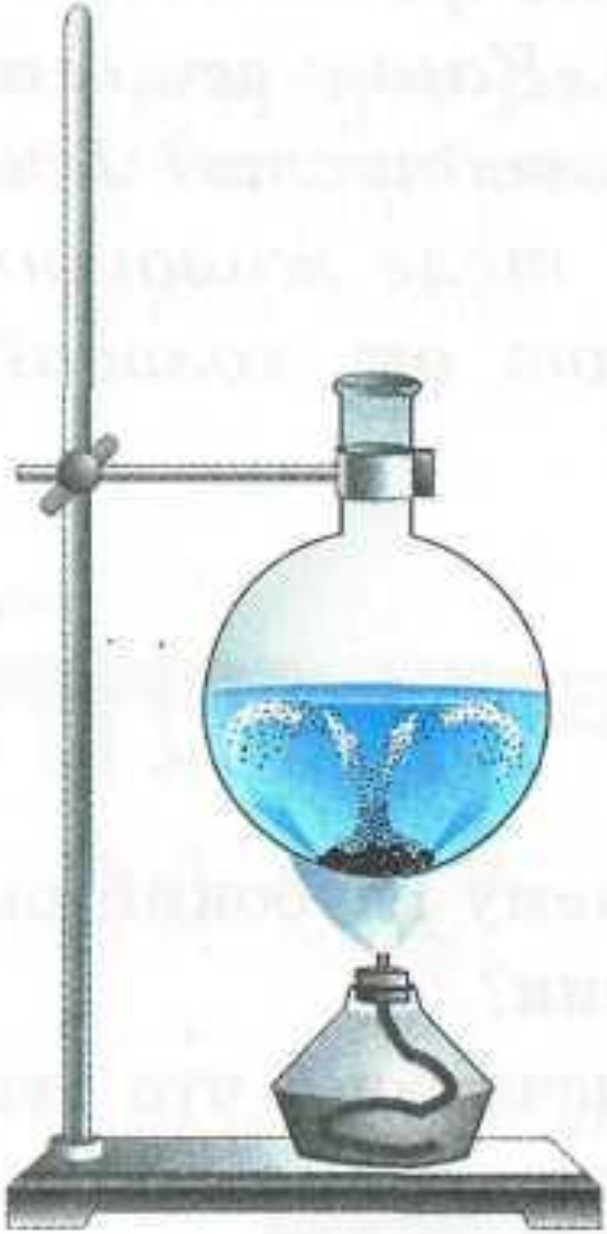

Рис. 11

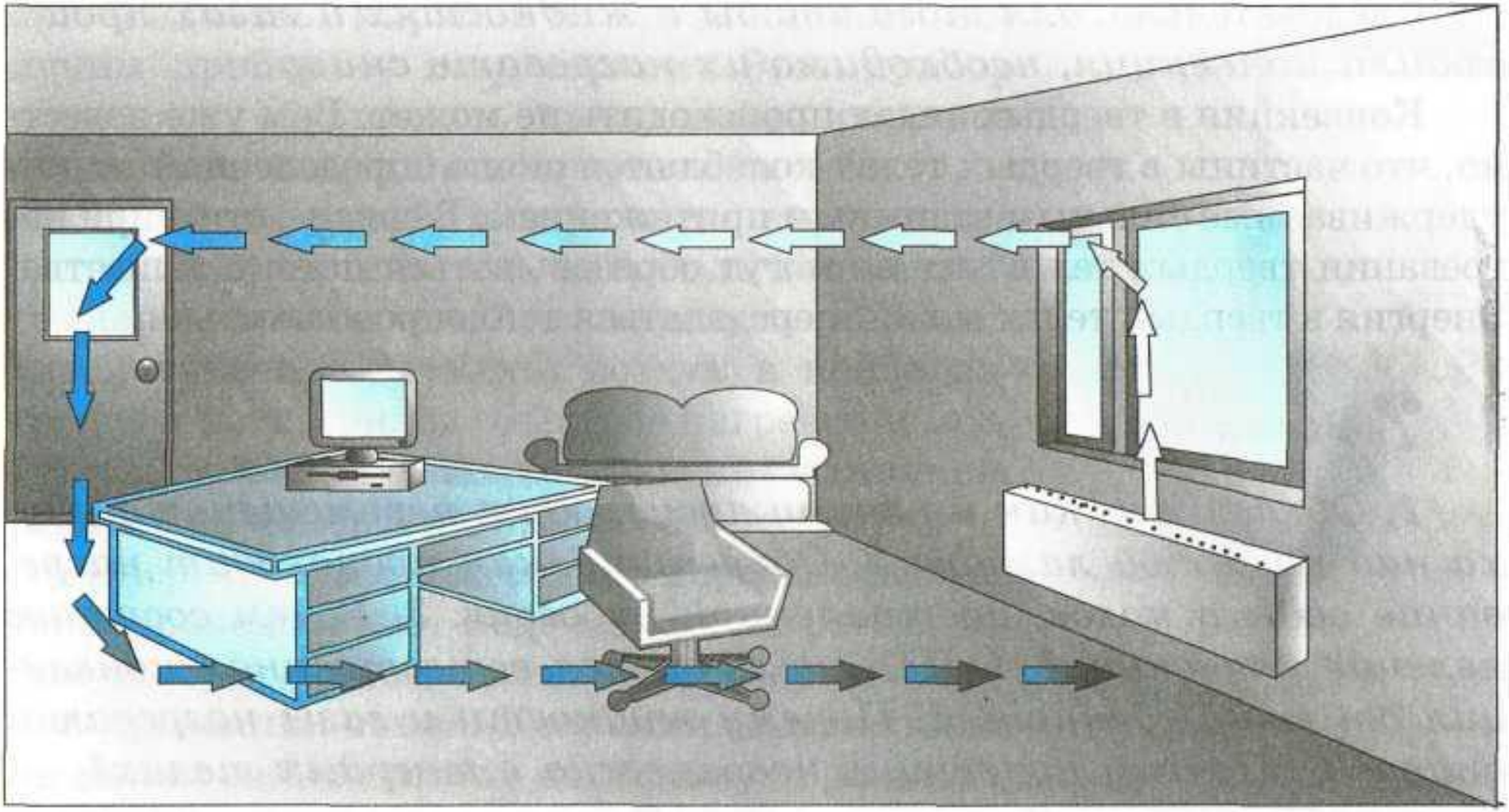

Рис. 12

Излучение

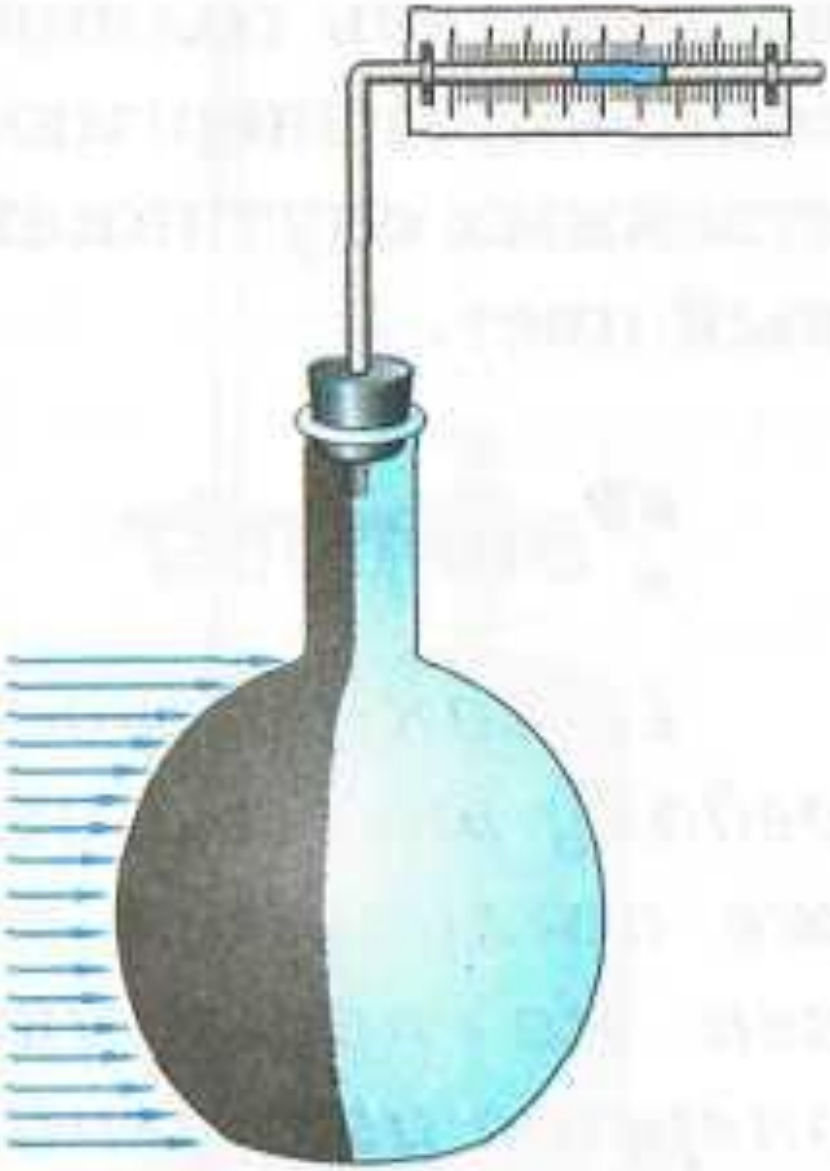

Рис. 13

945. В стакан налит горячий чай. Как осуществляется теплообмен между чаем и стенками стакана?

946. В каком случае процесс теплообмена произойдет быстрее, если в горячую воду наливать холодную; в холодную наливать горячую той же массы?

947. Почему в прудах, лунках, озерах лед появляется вначале на поверхности?

958. При одинаковой температуре (ниже температуры тела человека) кирпич на ощупь кажется теплее гранита. Какой из этих строительных материалов обладает лучшей теплопроводностью?

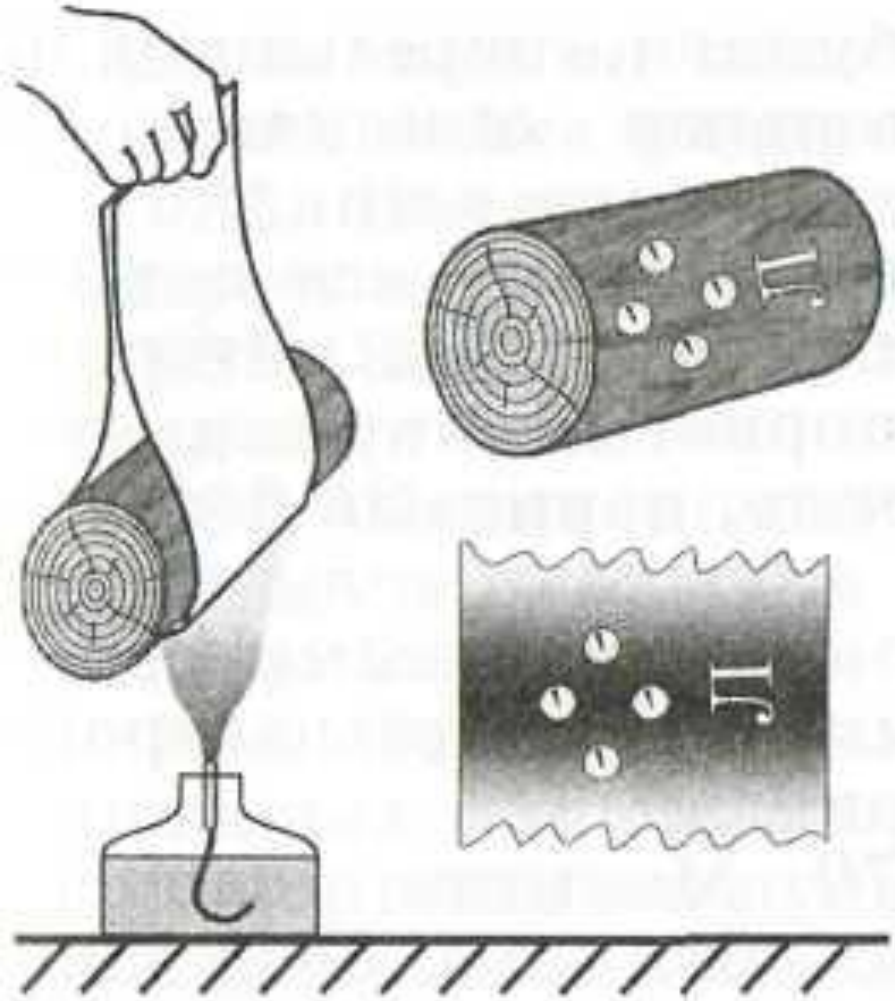

Рис. 259

957⁰. Если деревянный цилиндр, инкрустированный металлом, обернуть листом бумаги и подержать над пламенем спиртовки (рис. 259), то бумага обугливается сначала в местах, не соприкасающихся с металлом. Почему?

Р

959. Зимой на улице металл на ощупь холоднее дерева. Какими будут казаться на ощупь металл и дерево в сорокаградусную жару? Почему?

960. В какой обуви больше мерзнут ноги зимой: в просторной или тесной?

961. Почему шерстяная одежда сохраняет теплоту лучше, чем хлопчатобумажная?

974. Зачем в верхних и нижних частях корпусов проекционных аппаратов, больших электрических фонарей, киноаппаратов делают отверстия?

975. В промышленных холодильниках воздух охлаждается с помощью труб, по которым течет охлажденная жидкость. Где надо располагать эти трубы: вверху или внизу помещения?

976. Сильная струя воздуха, которая идет на вас от настольного вентилятора, создает прохладу. Можно ли этой струей сохранить мороженое в твердом виде?

977. Почему в печах с высокими трубами тяга больше, чем в печах с низкими трубами?

978. Почему в металлических печных трубах тяга меньше, чем в кирпичных трубах?

981. Почему грязный снег в солнечную погоду тает быстрее, чем чистый?

982. Зачем оболочку стратостата красят серебряной краской?

983. Какие почвы лучше прогреваются солнечными лучами: черноземные или подзолистые, имеющие более светлую окраску?

984. Зачем в железнодорожных вагонах-ледниках, служащих для перевозки фруктов, мяса, рыбы и других скоропортящихся продуктов, промежутки между двойными стенками заполняют войлоком или несколькими слоями каких-либо пористых веществ, а снаружи вагоны окрашивают в белый или светло-желтый цвет?