Введение в тему урока

Повторение материала, необходимого на уроке

На уроке применяются цифровые образовательные ресурсы из http://school-collection.edu.ru

900igr.net

Актуализация знаний

Используя конспекты или учебники, повторить:

- Закон Джоуля – Ленца
- Мощность электрического тока.
- Явление электромагнитной индукции.
- ЭДС индукции. Закон электромагнитной индукции.
- От чего и как зависит ЭДС индукции в катушке из проводника.

Вспомни «электромагнитная индукция»

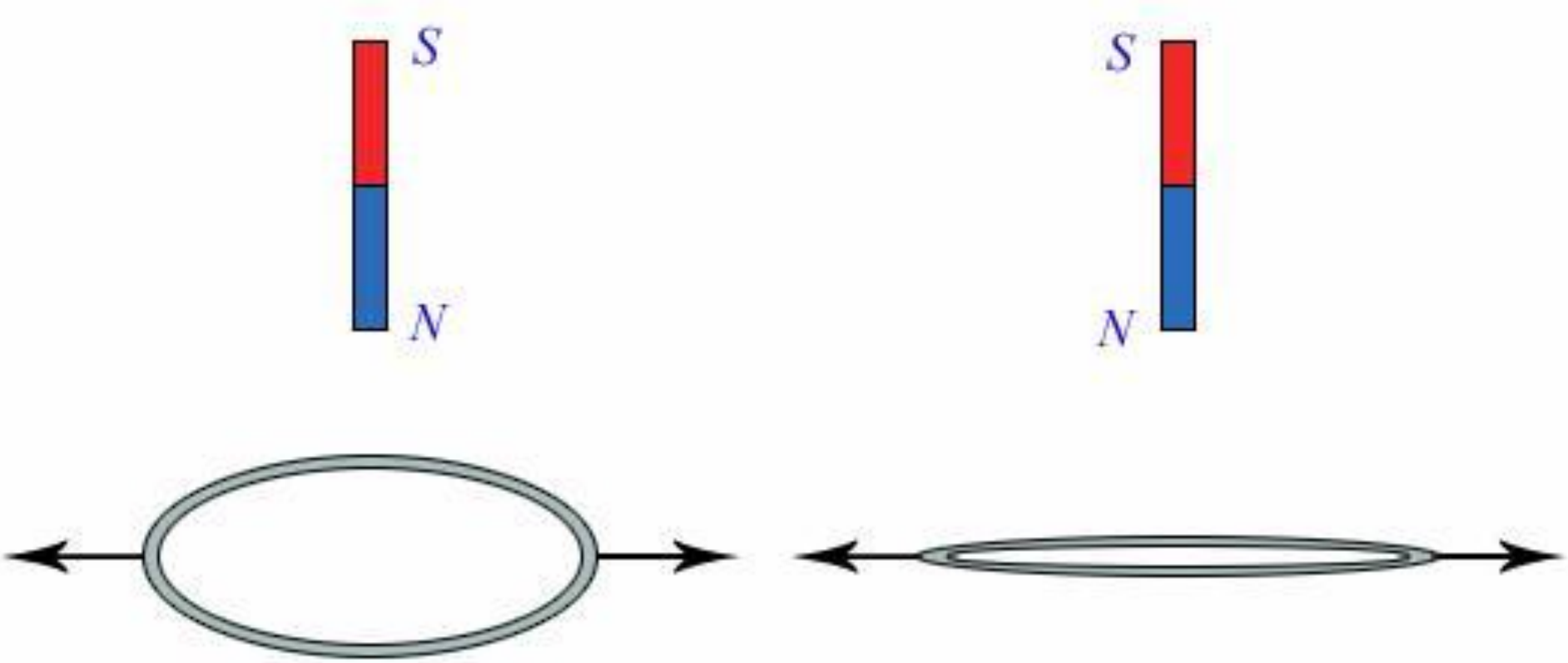

- »»»»1,2,4,5

Найди ошибку в схеме

Постоянный электрический ток

Постоянное магнитное поле

Индукционный ток в замкнутом проводящем контуре

Переменное магнитное поле

Переменный электрический ток

$$\varepsilon_i = N \cdot \left| \frac{\Delta \Phi}{\Delta t} \right|$$

Введение в тему урока

Введение основного понятия урока

$$Q = I^2 \cdot R \cdot t$$

Напишите формулу

Как уменьшить P_2?

Может ли быть, что $P_2 > P_1$?

Что как раз и нужно выбрать?

Какой прибор нужно выбрать?

Что как раз и нужно выбрать?

$$P_2 = I_2 \cdot U_2$$

Напишите формулу 2

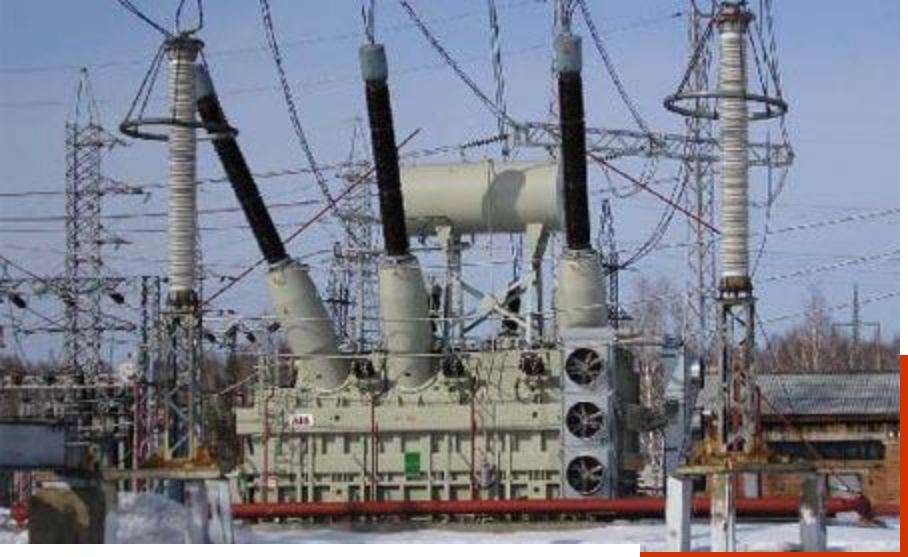

Источник переменного тока

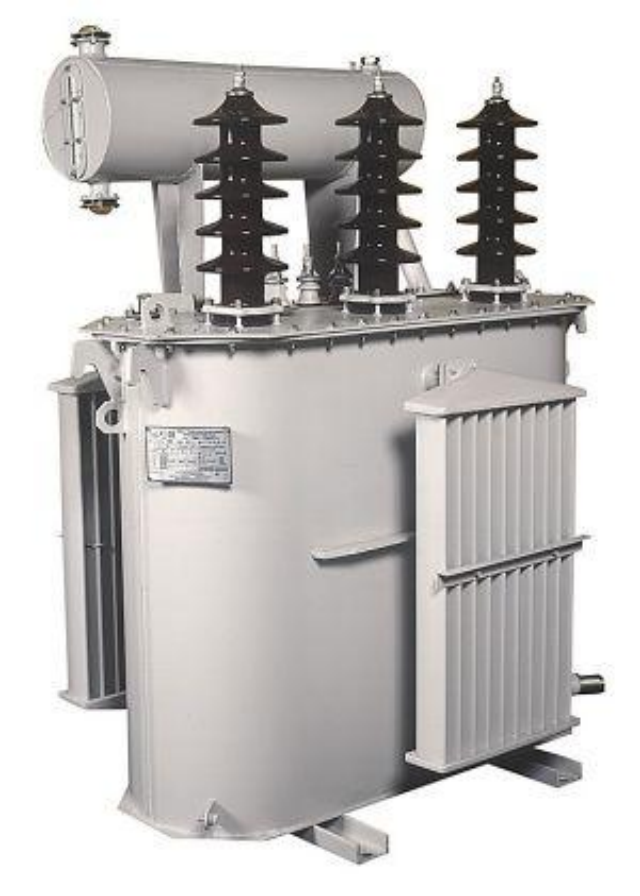

Преобразователь Силы переменного тока

$$P_1 = I_1 \cdot U_1$$

Напишите формулу

- Слово «Преобразовать» по другому «Трансформировать».
- Слово «Преобразователь» по другому...

«Трансформатор».

Трансформатор

Запиши определение

- Трансформатор – устройство, применяемое для повышения или понижения напряжения переменного тока.

Запиши важное

- В трансформаторе применяется явление электромагнитной индукции.

Мозговой штурм

- Задача1. Дан источник переменного тока на 6,3 В и лампа накаливания на 220 В. Нужно, чтобы лампочка горела хотя бы в полнакала. Что для этого нужно сделать? Какой прибор нужно подключить между источником переменного тока и лампочкой?

Ответ: Повысить электрическое напряжение на лампе. Нужно подключить повышающий трансформатор.

«Коллективный разум» - помоги собрать трансформатор

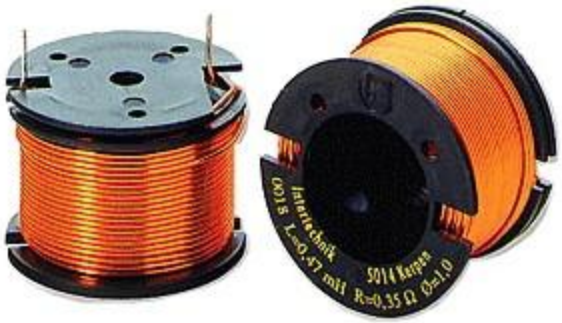

- Можно ли в двух проводящих катушках получить электрический ток, подключив к источнику, только одну катушку?

«Коллективный разум» - помоги собрать трансформатор

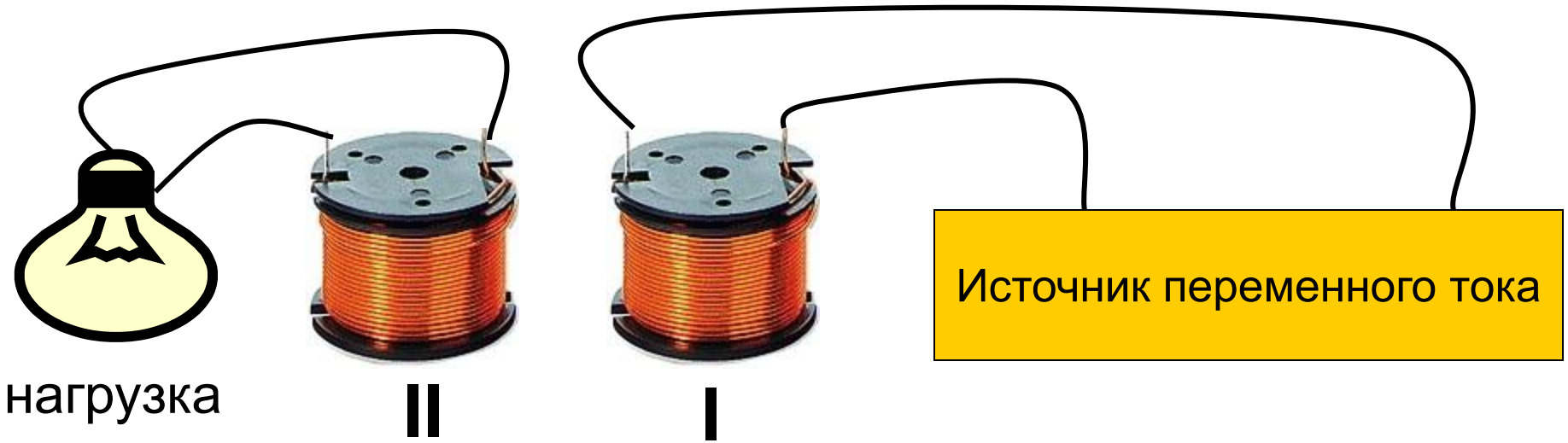

- Если ответ «да», то к источнику какого тока нужно подключить катушку и почему?

«Коллективный разум» - помоги собрать трансформатор

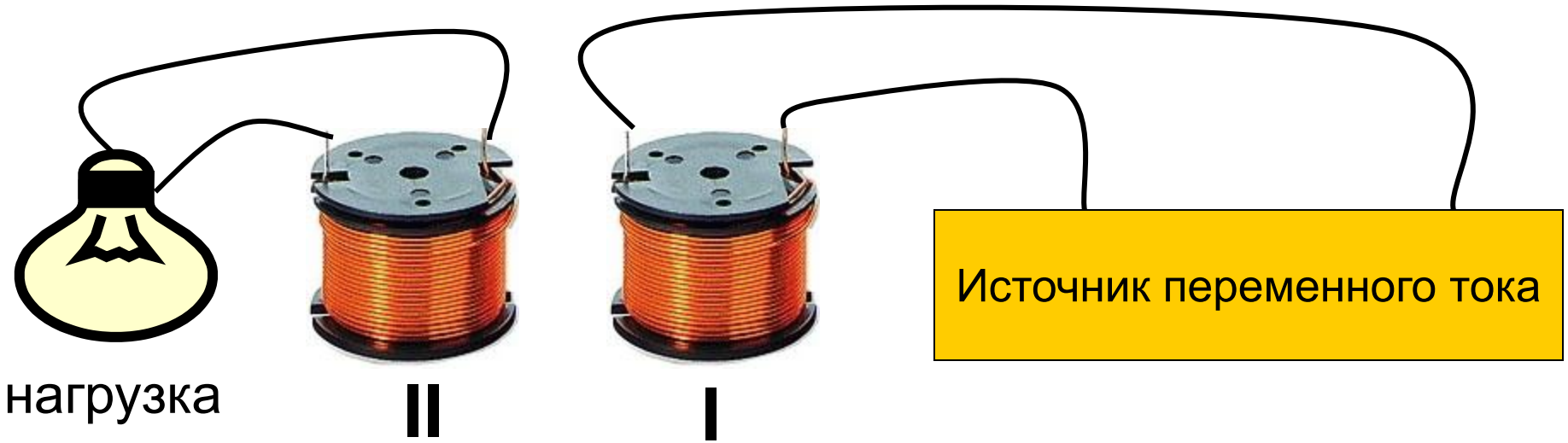

- Вспомните от чего и как зависит ЭДС индукции в катушке.
- Если число витков обоих катушек равны, то будет ли трансформация напряжения?

Усовершенствование трансформатора

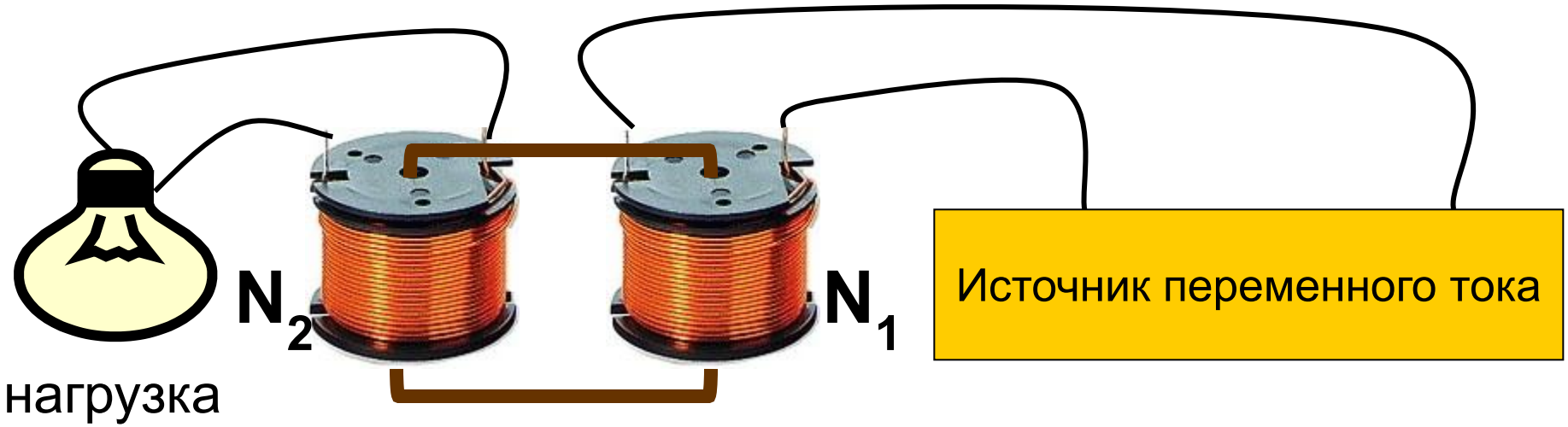

- Чтобы магнитный поток, созданный переменным током в первичной катушке не рассеивался, и чтобы его сконцентрировать во вторичной катушке, обе катушки насаживаем на замкнутый стальной сердечник.

«Коллективный разум» - помоги собрать трансформатор

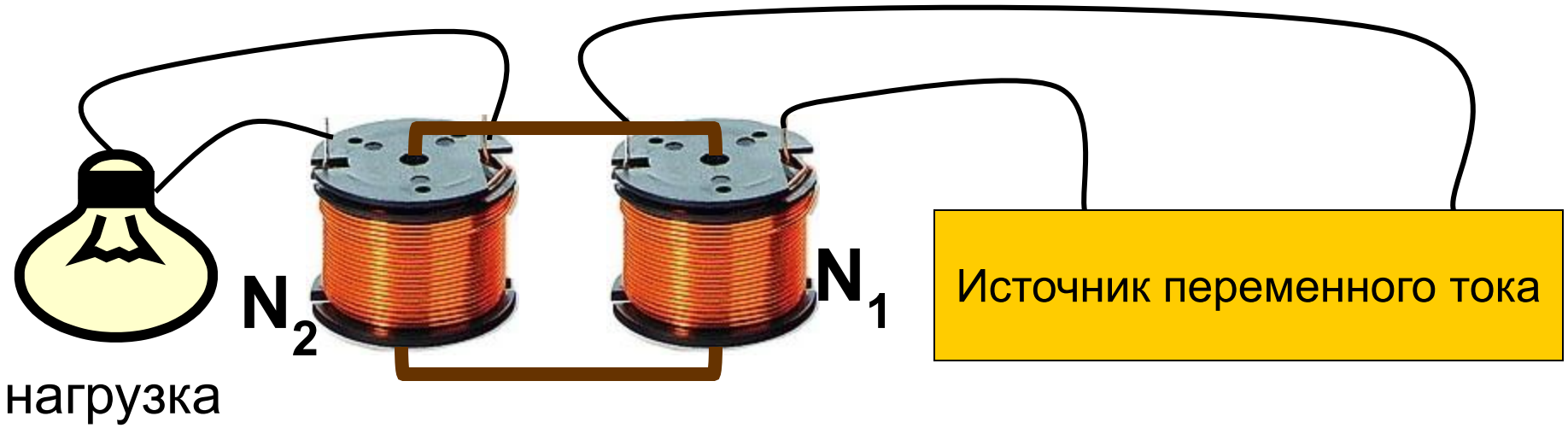

- Когда трансформатор повышает электрическое напряжение?
- Можно ли повышающий трансформатор сделать понижающим? Если «да», то как?

Мозговой штурм

- Задача2. Дан источник переменного тока на 220 В и лампа накаливания на 24 В. Нужно, чтобы лампочка не перегорала. Что для этого нужно сделать? Какой прибор нужно подключить между источником переменного тока и лампочкой?

Ответ: Понизить электрическое напряжение на лампе. Нужно подключить понижающий трансформатор.

Устройство трансформатора

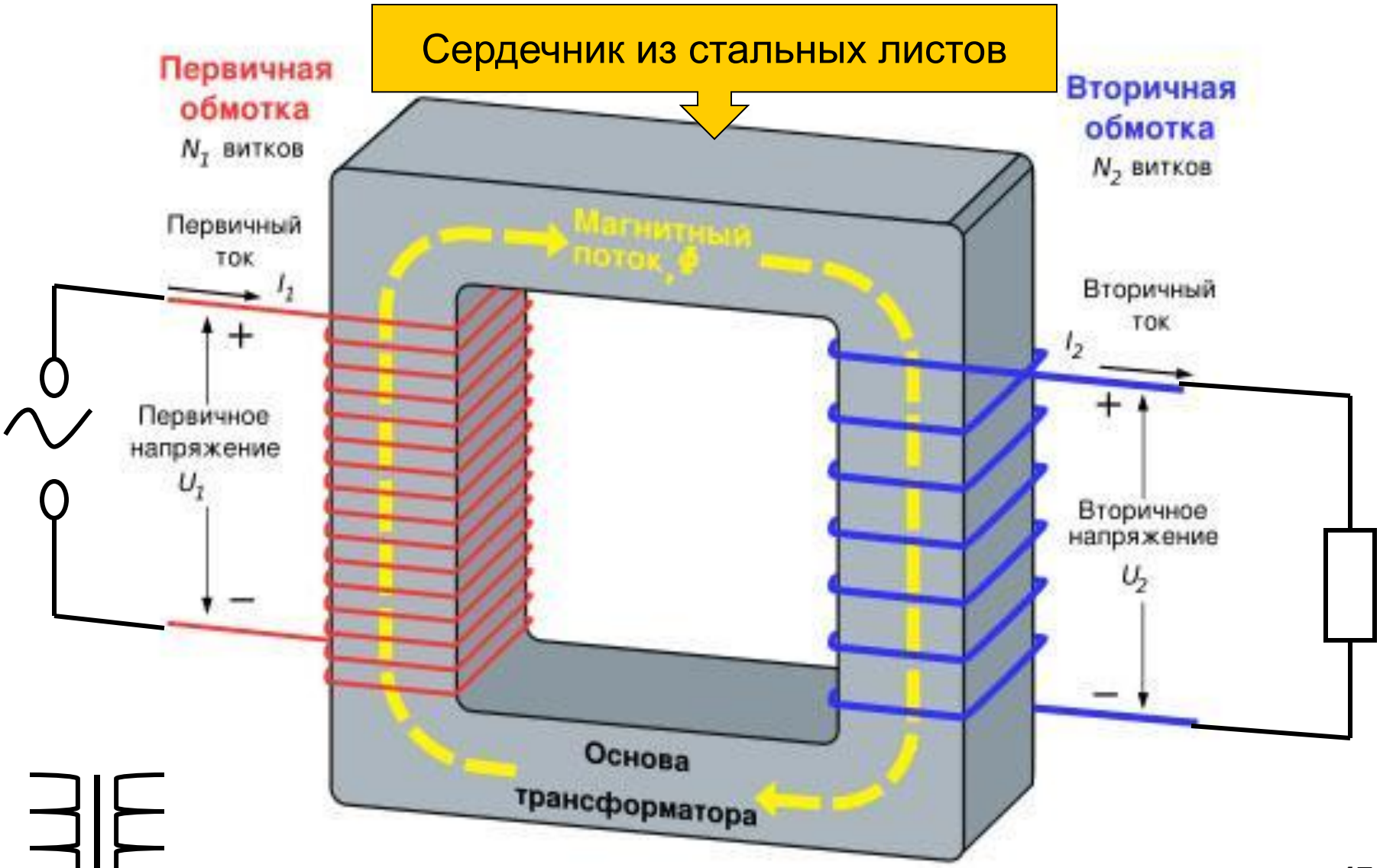

Запиши
Характеристики трансформатора

- U_1, U_2 – электрическое напряжение на концах первичной и вторичной обмоток.
- I_1, I_2 – сила тока в первичной и вторичной обмотках.
- N_1, N_2 – число витков первичной и вторичной обмоток.
- k – коэффициент трансформации.

$$k = \frac{U_1}{U_2} = \frac{N_1}{N_2} \approx \frac{I_2}{I_1}$$

Запиши
КПД трансформатора

- P_1 и P_2 – мощность тока в первичной и вторичной обмотках.
- η - Коэффициент полезного действия (КПД)

$$\eta = \frac{P_2}{P_1} = \frac{I_2 U_2}{I_1 U_1}$$

Запиши
КПД трансформатора

- Так как КПД трансформатора примерно 94-98%, то P_2 немного меньше чем P_1. Из этого следует

$$I_2U_2 = \eta I_1U_1 \approx I_1U_1$$

Сделайте вывод из этого соотношения

Во сколько раз трансформатор увеличивает напряжение переменного тока, во столько же раз уменьшается сила тока.

Запомни «трансформатор»

Схематическое обозначение трансформатора

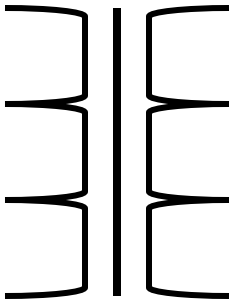

Физкультминутка

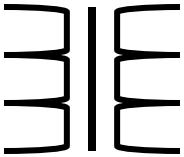

Закрепление «Трансформатор»

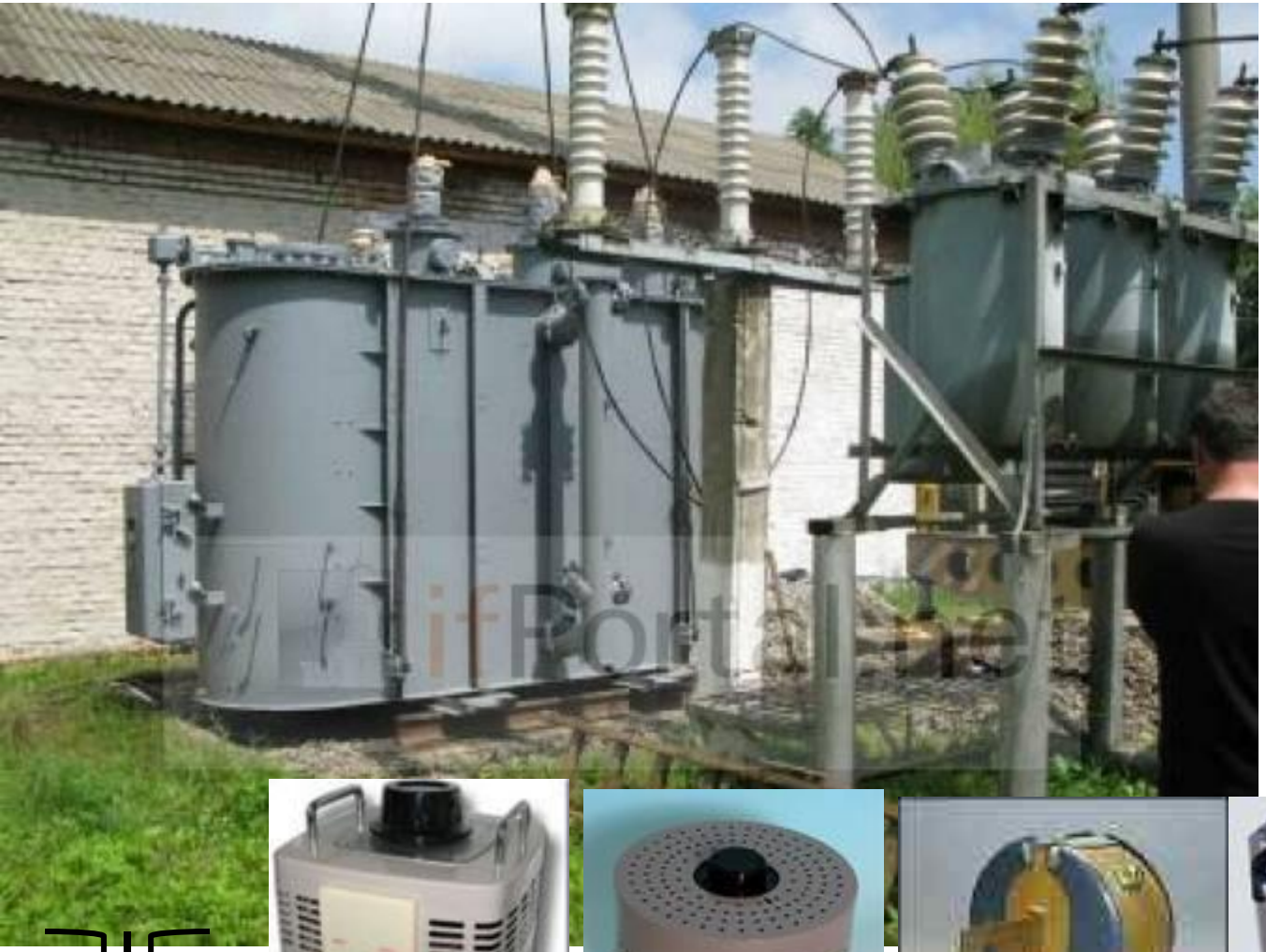

- »»»»8,10,11
- »»»»
- »»»»

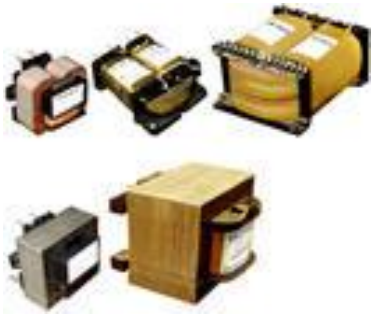

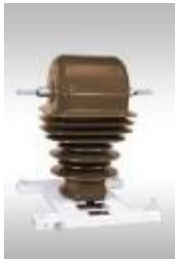

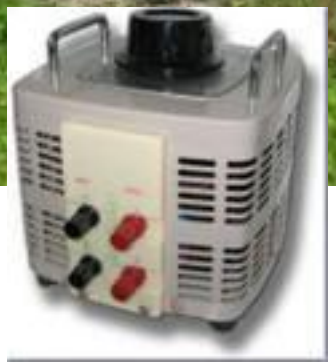

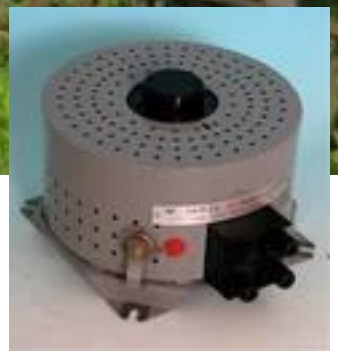

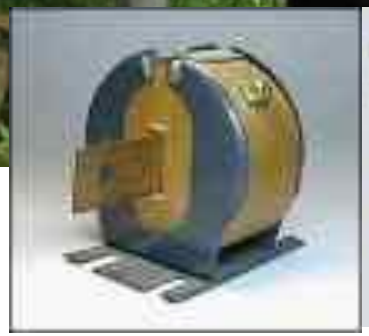

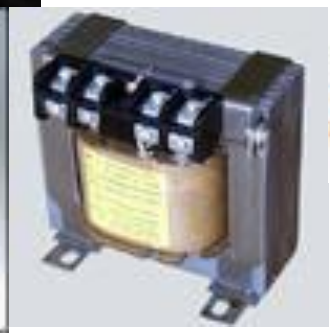

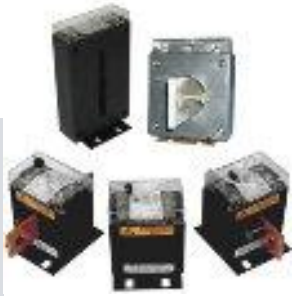

Самоконтроль – теоретические знания.

Теоретические навыки	Да	Нет
Я знаю определение электромагнитной индукции и её закономерности.		
Я могу рассказать об устройстве трансформатора.		
Я могу объяснить физические процессы, протекающие в трансформаторе.		
Я знаю где и для чего используется трансформатор.		

Самоконтроль – практические навыки.

Практические навыки	Да	Нет
Я смогу продемонстрировать способы индуцирования тока в проводящей катушке.		
Я смогу собрать и повышающий трансформатор и понижающий трансформатор.		
Я смогу собрать трансформатор и продемонстрировать повышение или понижение электрического напряжения.		
Я смогу решить задачи, связанные с трансформацией переменного тока.		

Домашнее задание.

Написать конспект к параграфу 35

- Физические процессы в трансформаторе.
- ЭДС индукции в первичной и вторичной катушках.
- Коэффициент трансформации.

Получить карточки индивидуальной работы у преподавателя

Домашнее задание.

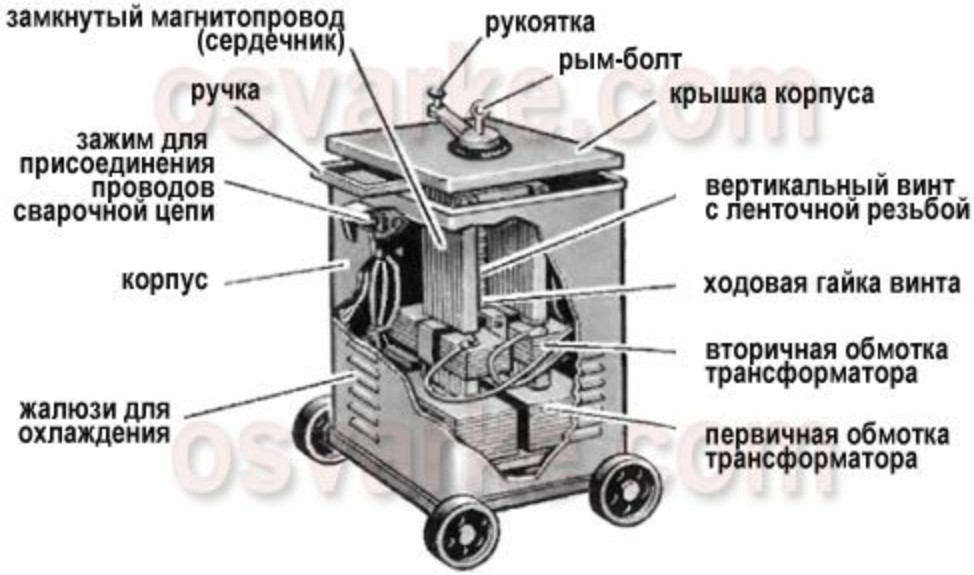

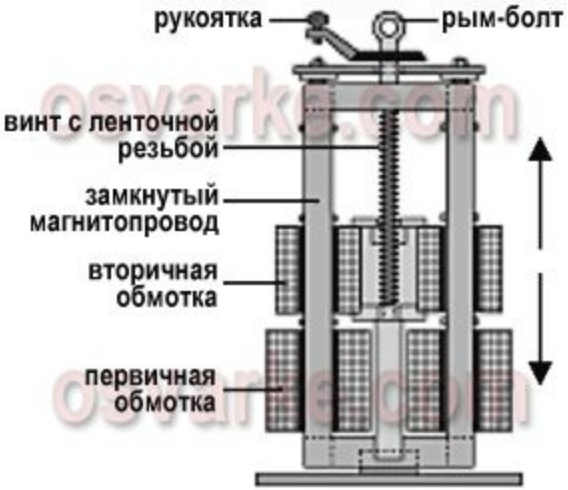

- Найти описание устройства и принципа действия сварочного трансформатора, представленного в схемах.

Примеры задач - дополнительно

- Найти k, если даны N_1 и N_2 трансформатора
- Найти $U_{2,}$, если даны U_1 и k.
- Считая, что КПД трансформатора примерно 100%, найти $I_{2,}$, если даны U_1, U_2, I_1
- Считая, что КПД трансформатора примерно 100% и k=4, найти во сколько раз и как изменяется электрическое напряжение и сила тока?
- Считая, что КПД трансформатора примерно 100% и k=0.5, найти во сколько раз и как изменяется электрическое напряжение и сила тока?