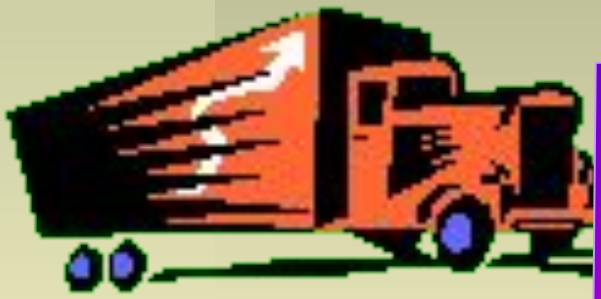

УСКОРЕНИЕ

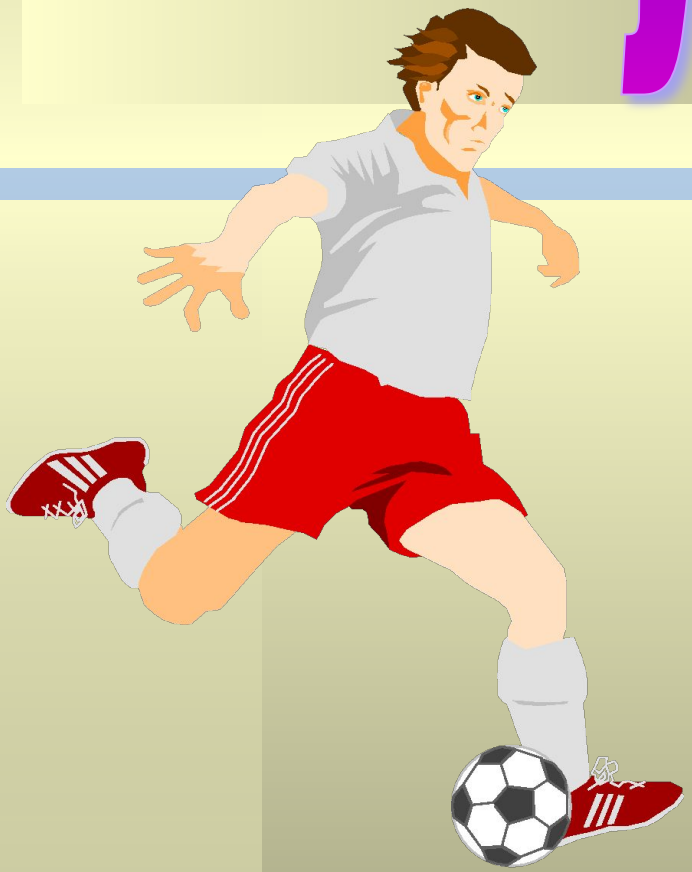

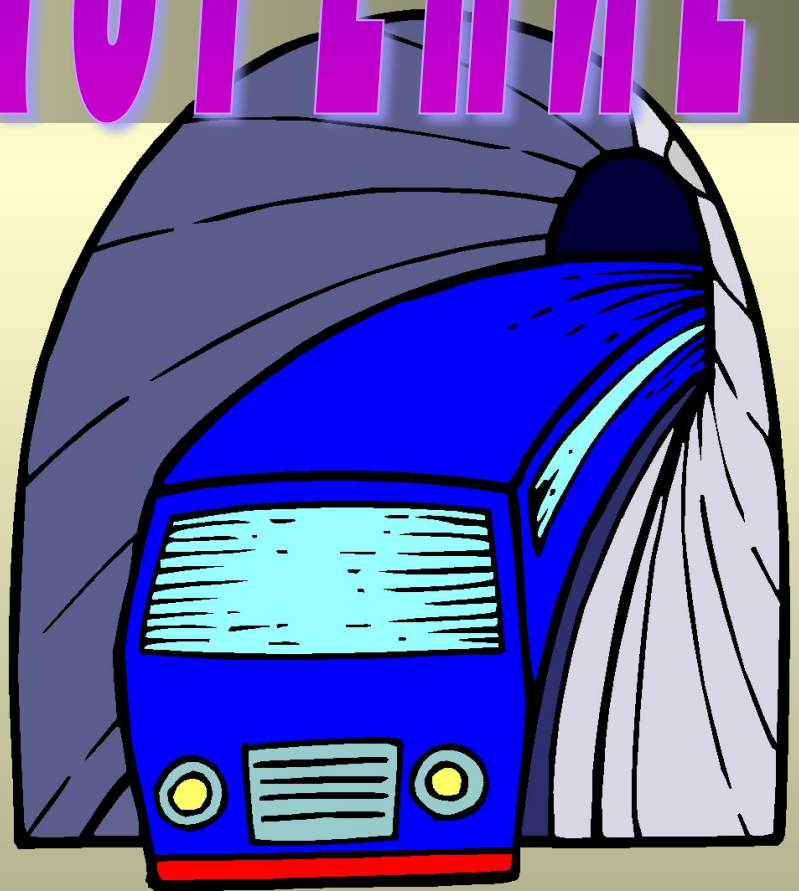

Демонстрации:

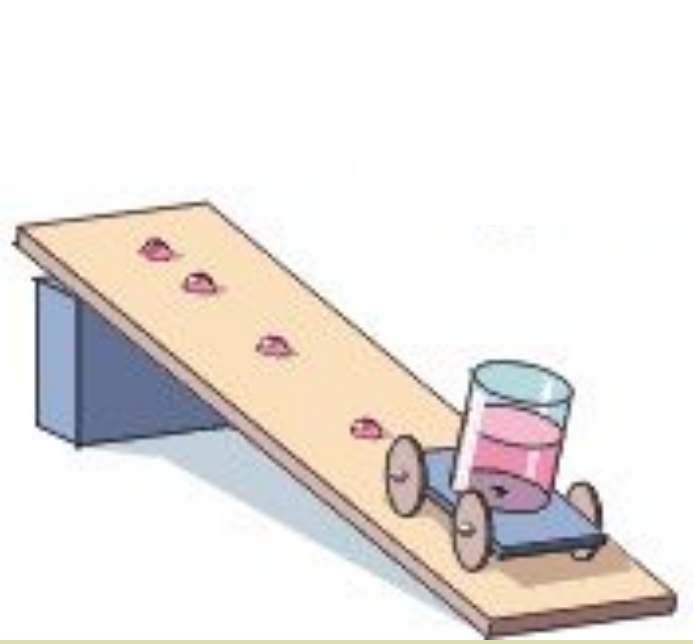

1.

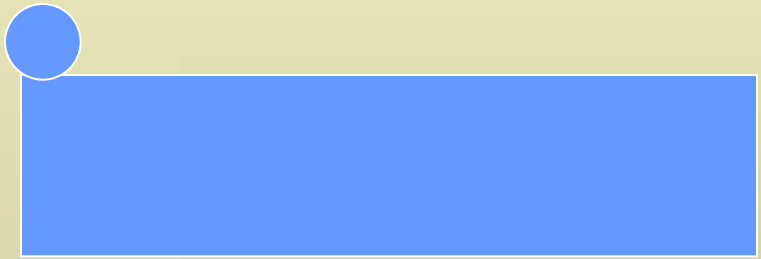

Движение шара по гладкой опоре

2.

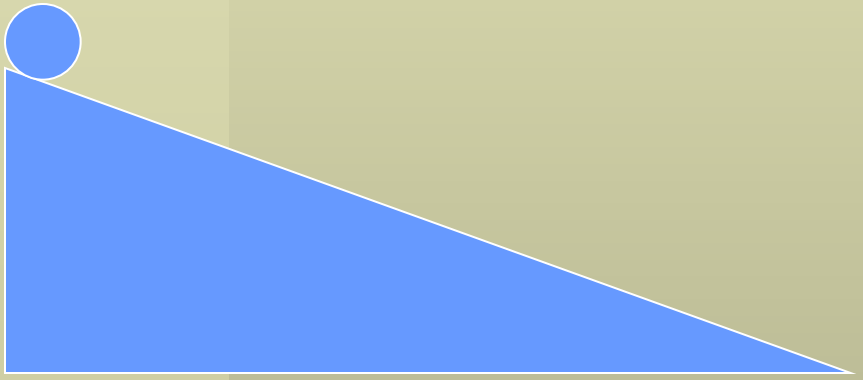

Движение шара по наклонному желобу

Ускорением называют физическую величину равную отношению изменения скорости ко времени, за которое это изменение произошло

$$\vec{a}=\Delta\vec{\upsilon}/t = (\vec{\upsilon}-\vec{\upsilon}_0)/t$$

$$[a]= 1\ \text{м/с}^2$$

$$a_x=(\upsilon_x-\upsilon_{0x})/t$$

Направление ускорения совпадает с направлением вектора изменения скорости

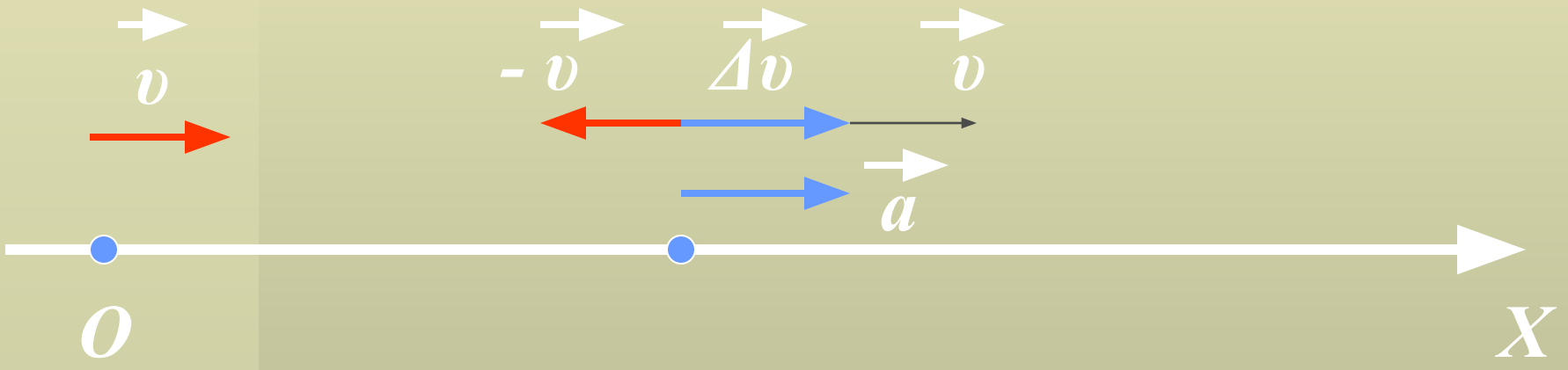

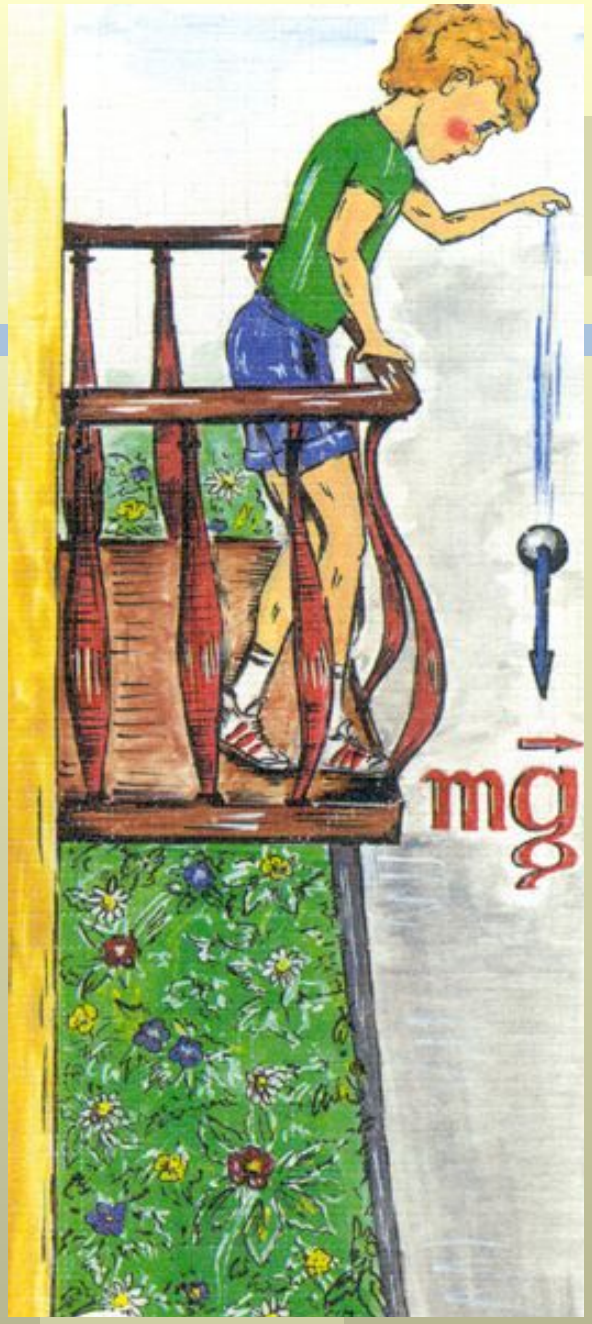

Если мгновенная скорость неравномерного движения изменяется одинаково за любые равные промежутки времени, то это движение называется движением с постоянным ускорением или <u>равноускоренным движением</u>

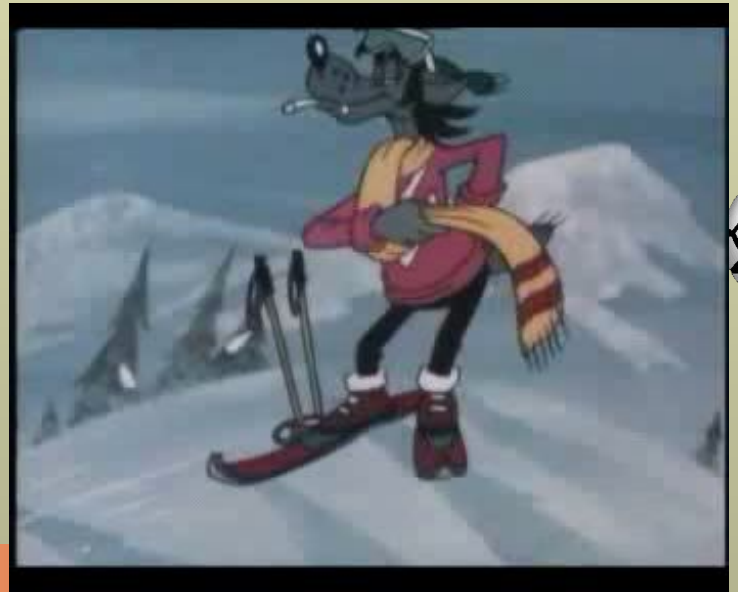

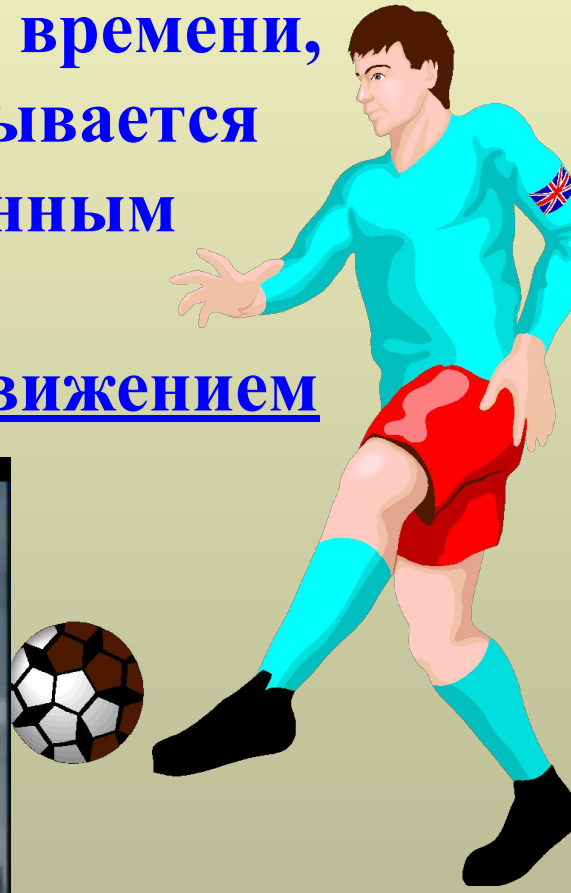

$$\vec{\upsilon} = \vec{\upsilon}_0 + \vec{a}t$$

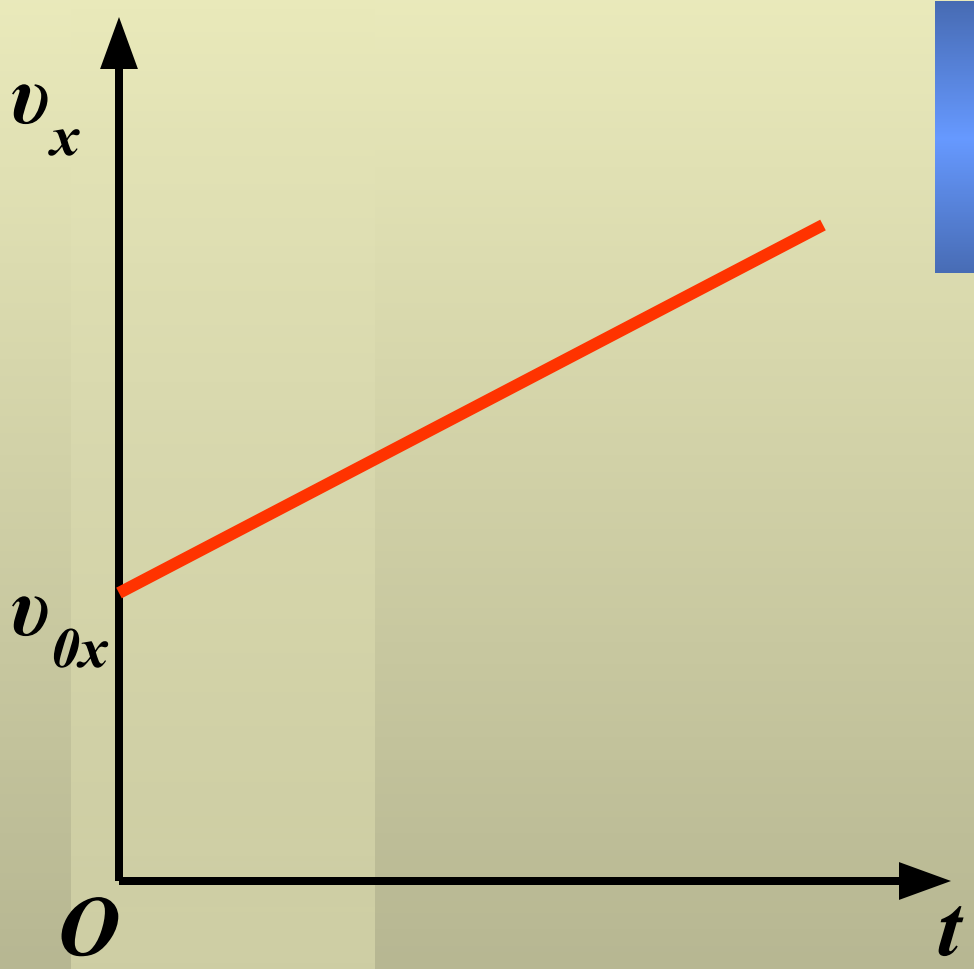

$$\upsilon_x = \upsilon_{0x} + a_x t$$

Проверь себя

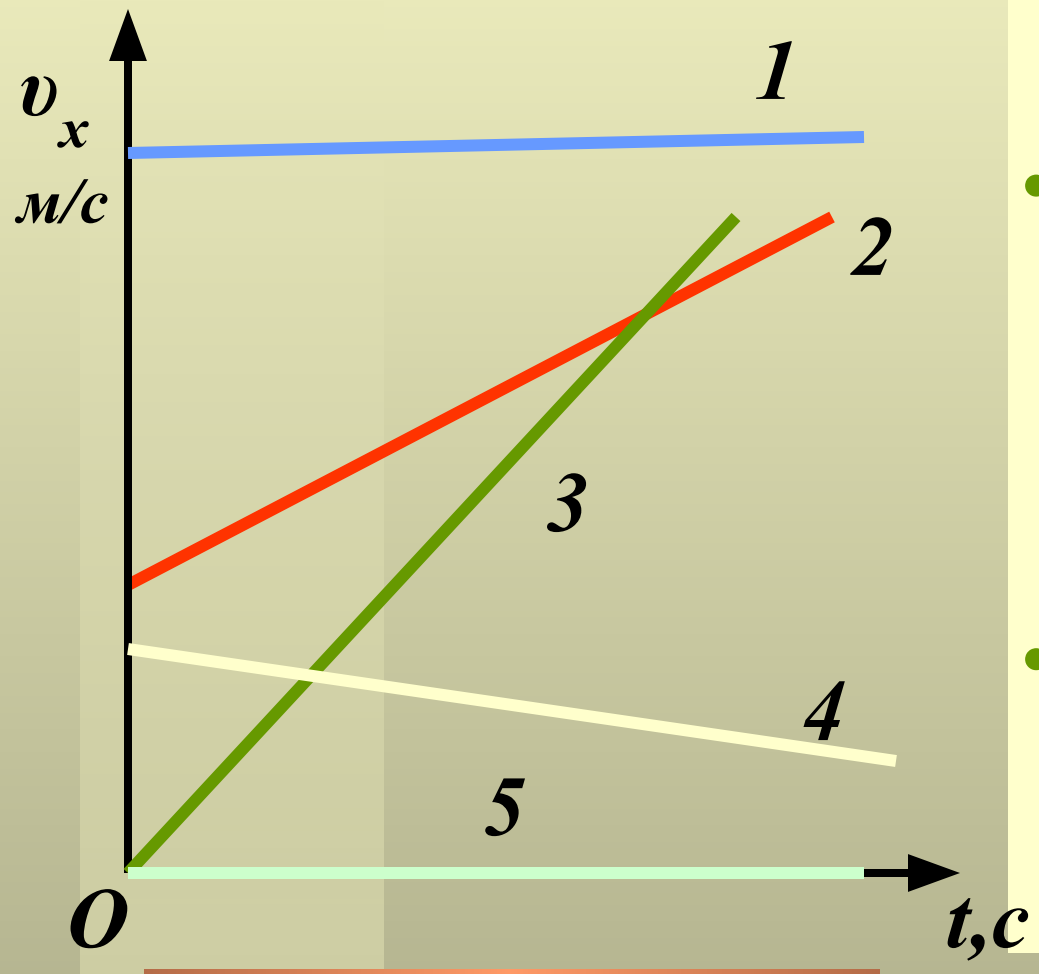

Расскажите о движении тел, представленном графиками:

- **Какой график соответствует движению, описываемому формулами: а) $\upsilon = \upsilon_0 + at$; б) $\upsilon = s/t$; в) $\upsilon = 0$; г) $\upsilon = \upsilon_0 - at$; д) $\upsilon = a \cdot t$?**
- **Какой график описывает равнозамедленное движение?**