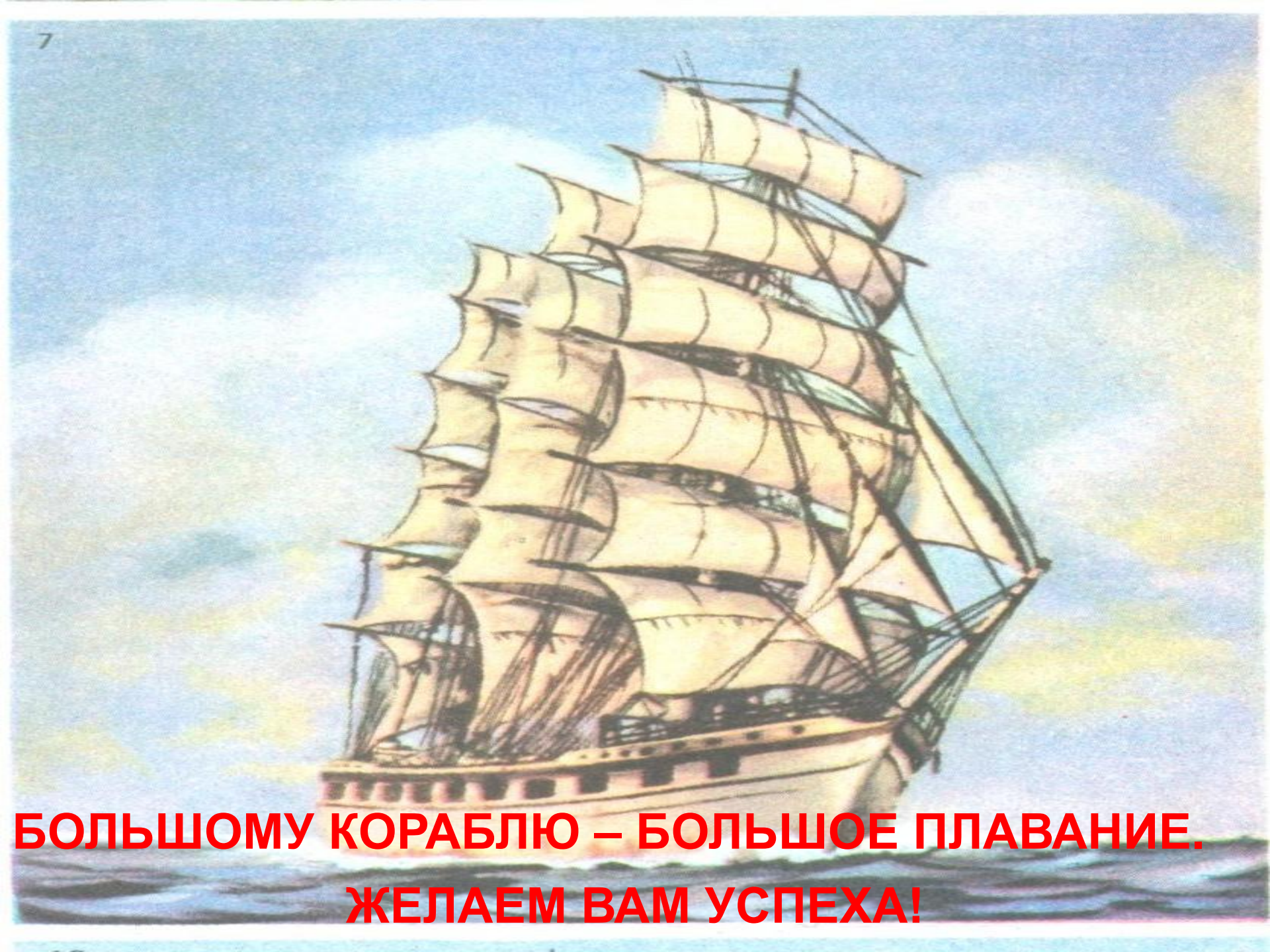
7
БОЛЬШОМУ КОРАБЛЮ – БОЛЬШОЕ ПЛАВАНИЕ.
ЖЕЛАЕМ ВАМ УСПЕХА!

В гостях у Посейдона

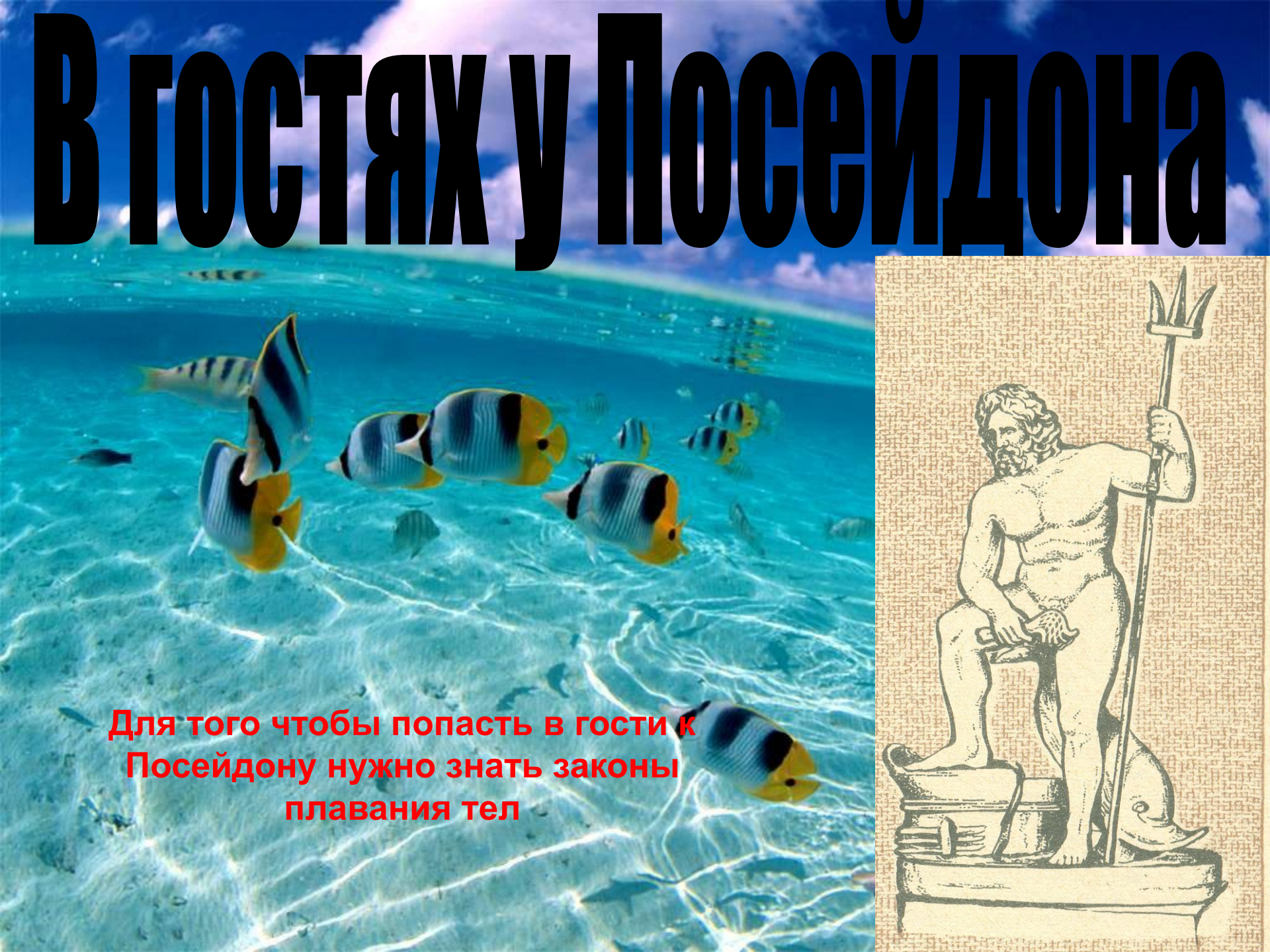

Для того чтобы попасть в гости к Посейдону нужно знать законы плавания тел

Программа конкурса

- Разминка
- Кроссворды
- Практические задания от Русалочки
- Вопросы от капитана Врунгеля
- Четыре стихии

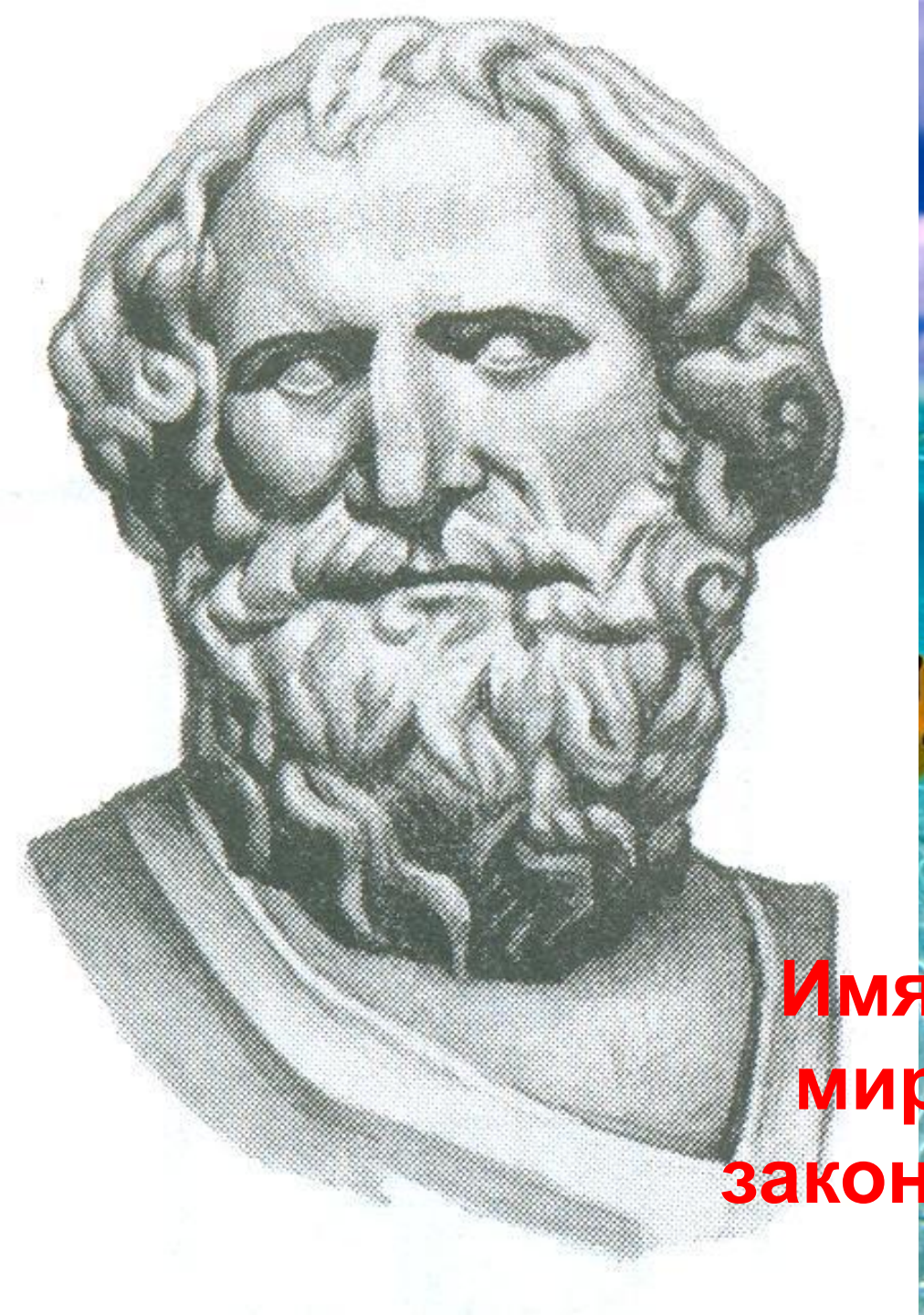

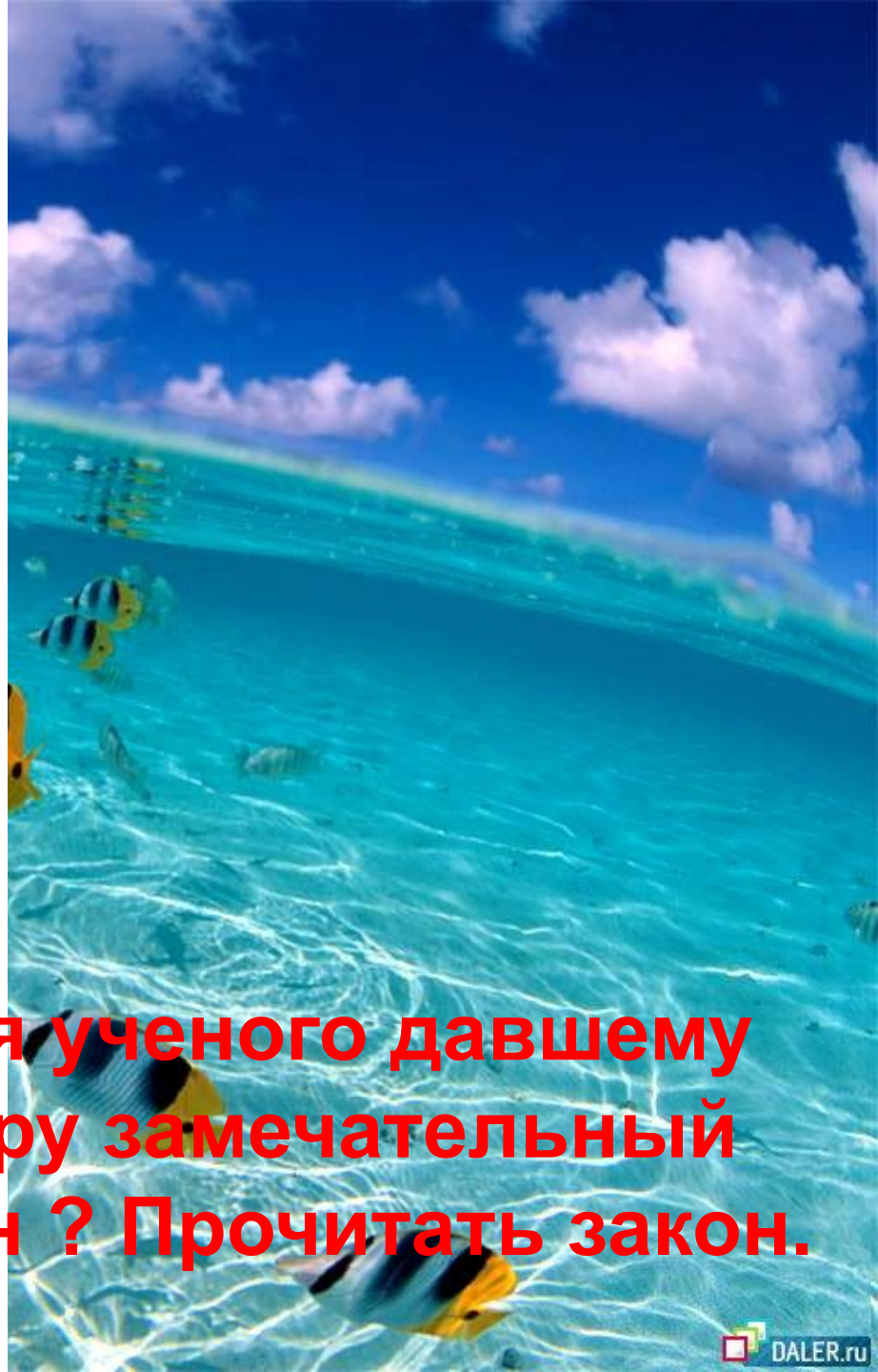

Имя ученого давшему миру замечательный закон ? Прочитать закон.

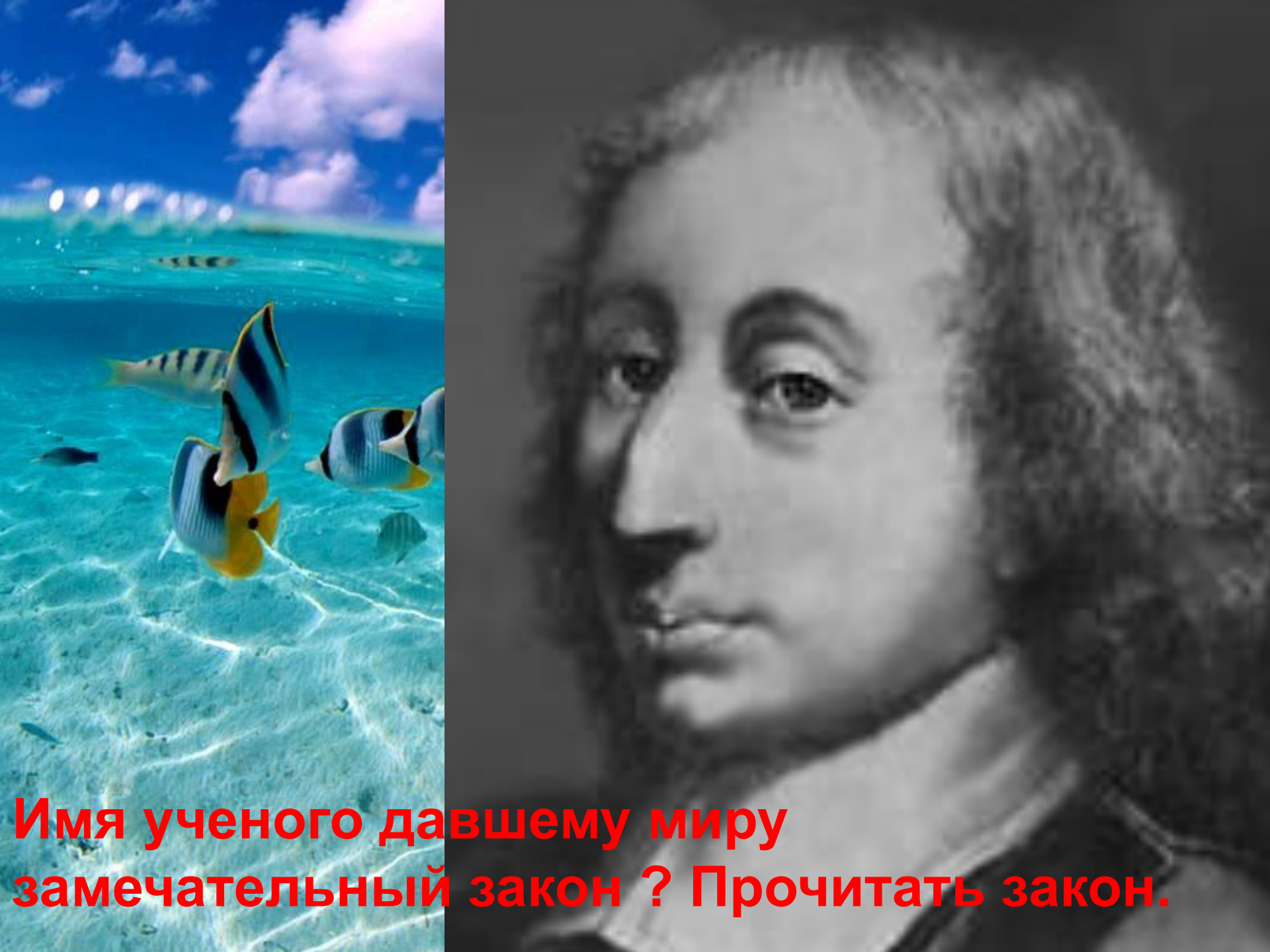

Имя ученого давшему миру замечательный закон ? Прочитать закон.

кроссворды

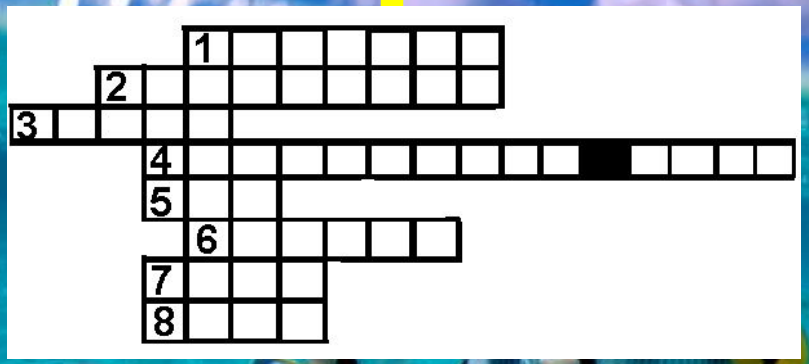

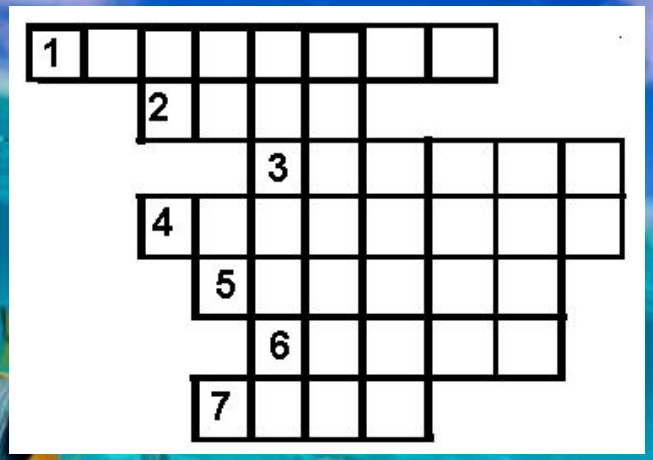

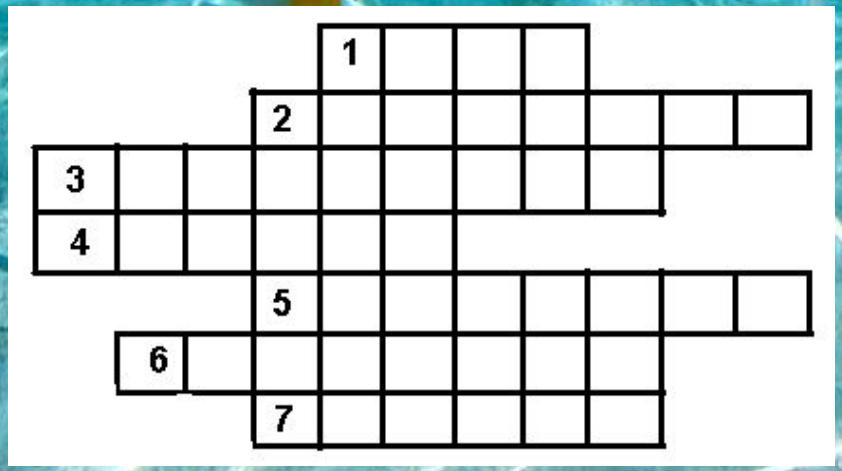

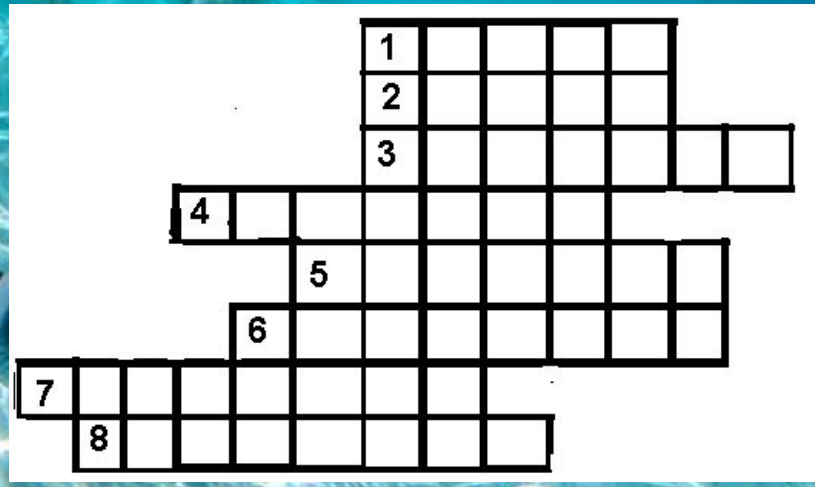

Практические задания

от Русалочки

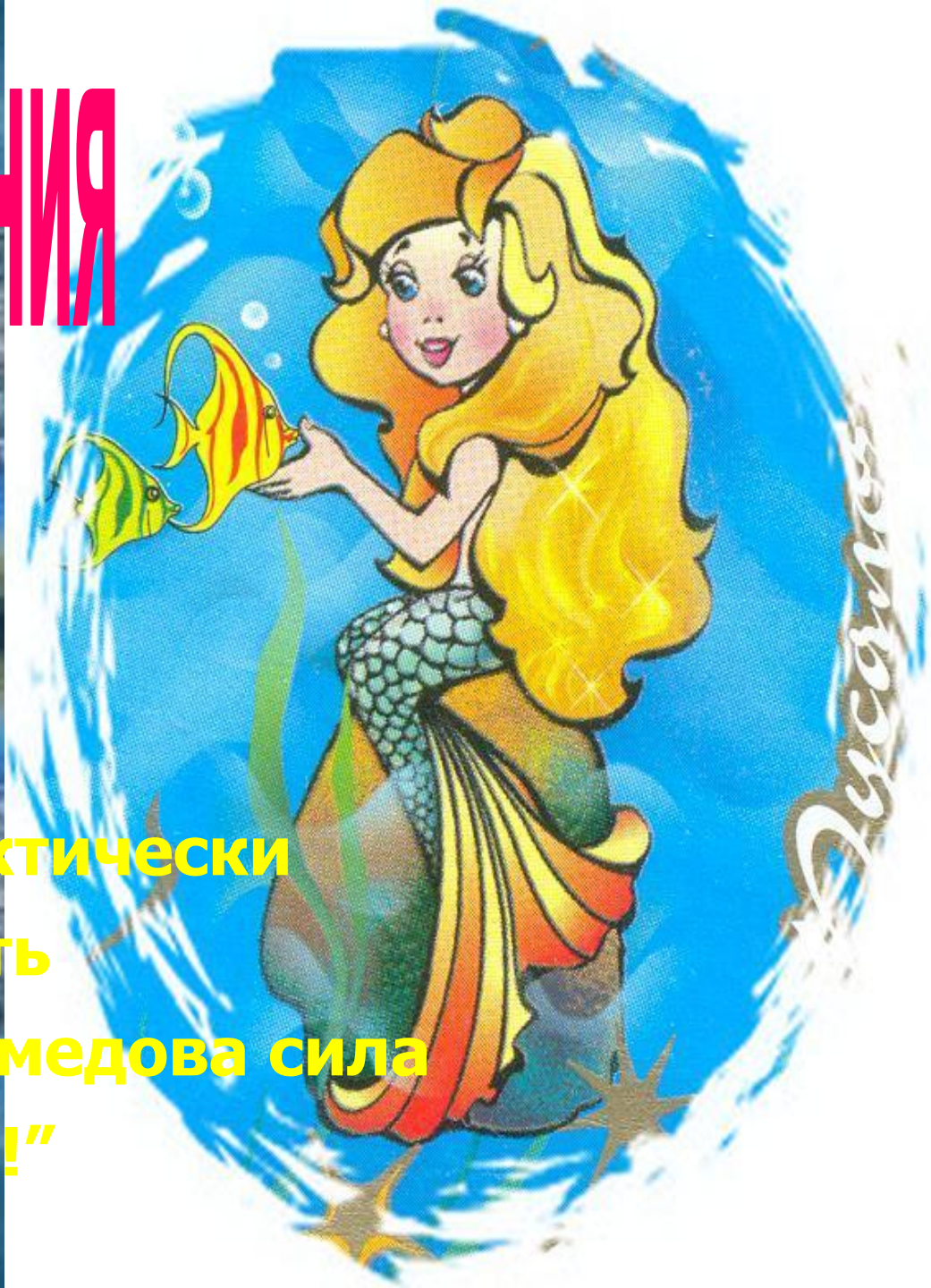

“Попробуйте практически определить

отчего зависит Архимедова сила

Удачи вам!”

Результаты

сила	масса	объём	форма	Жидко-сть	Глубина погружения
F_A					
F_A					
F_A					
F_A					
F_A					
F_A					

Вопросы от капитана Врунгеля

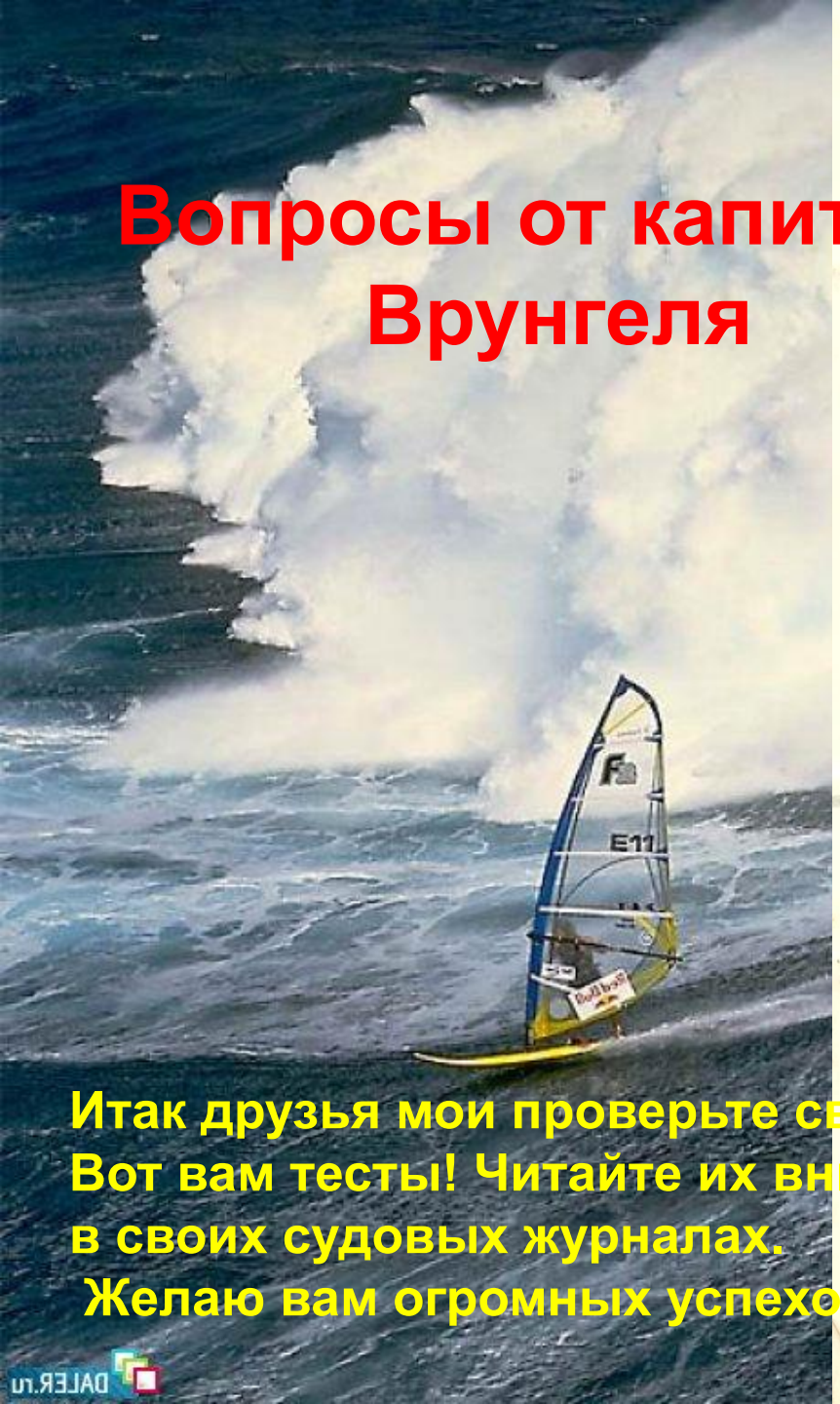

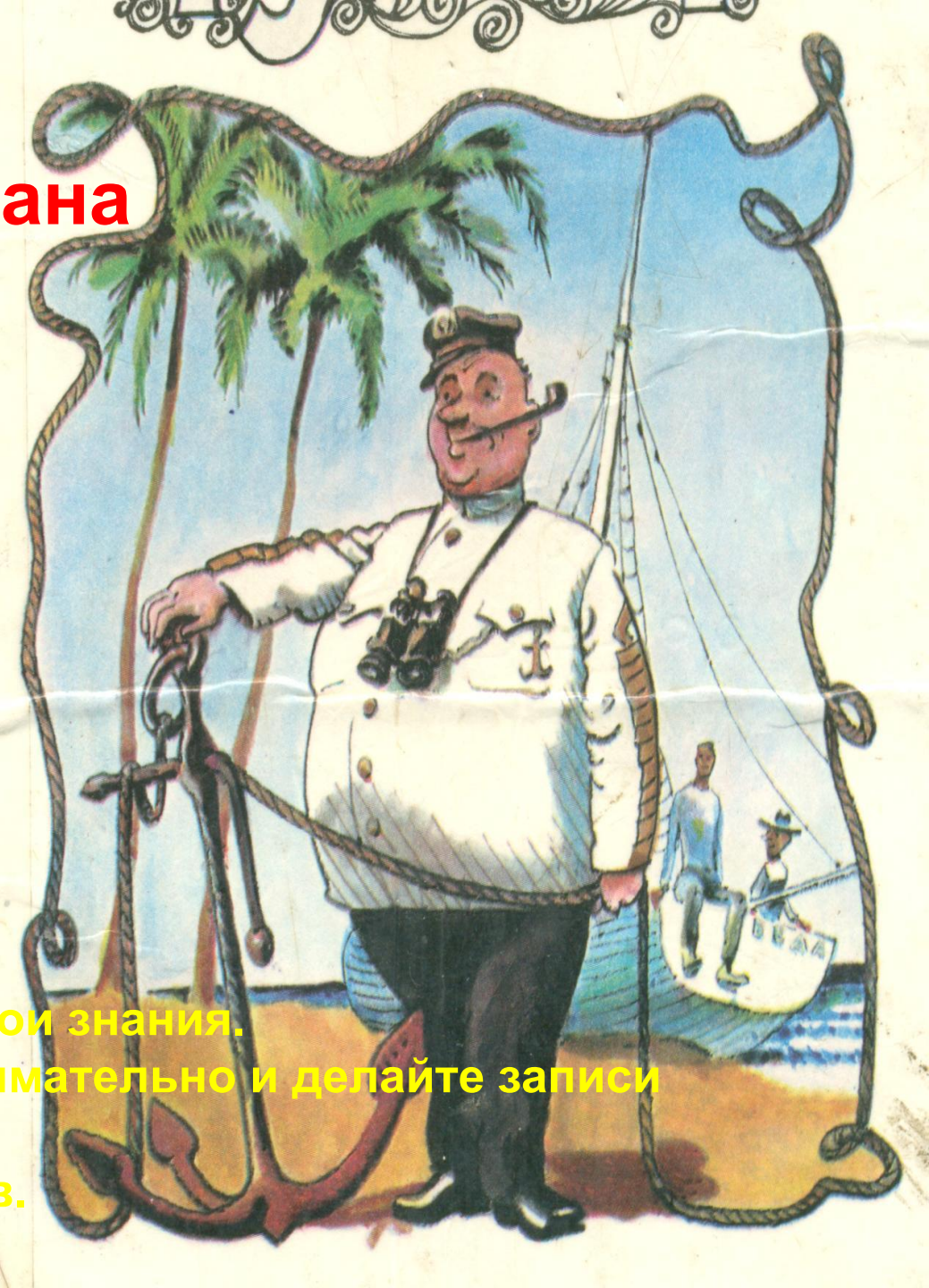

Итак друзья мои проверьте свои знания.
Вот вам тесты! Читайте их внимательно и делайте записи в своих судовых журналах.
Желаю вам огромных успехов.

Задание 1

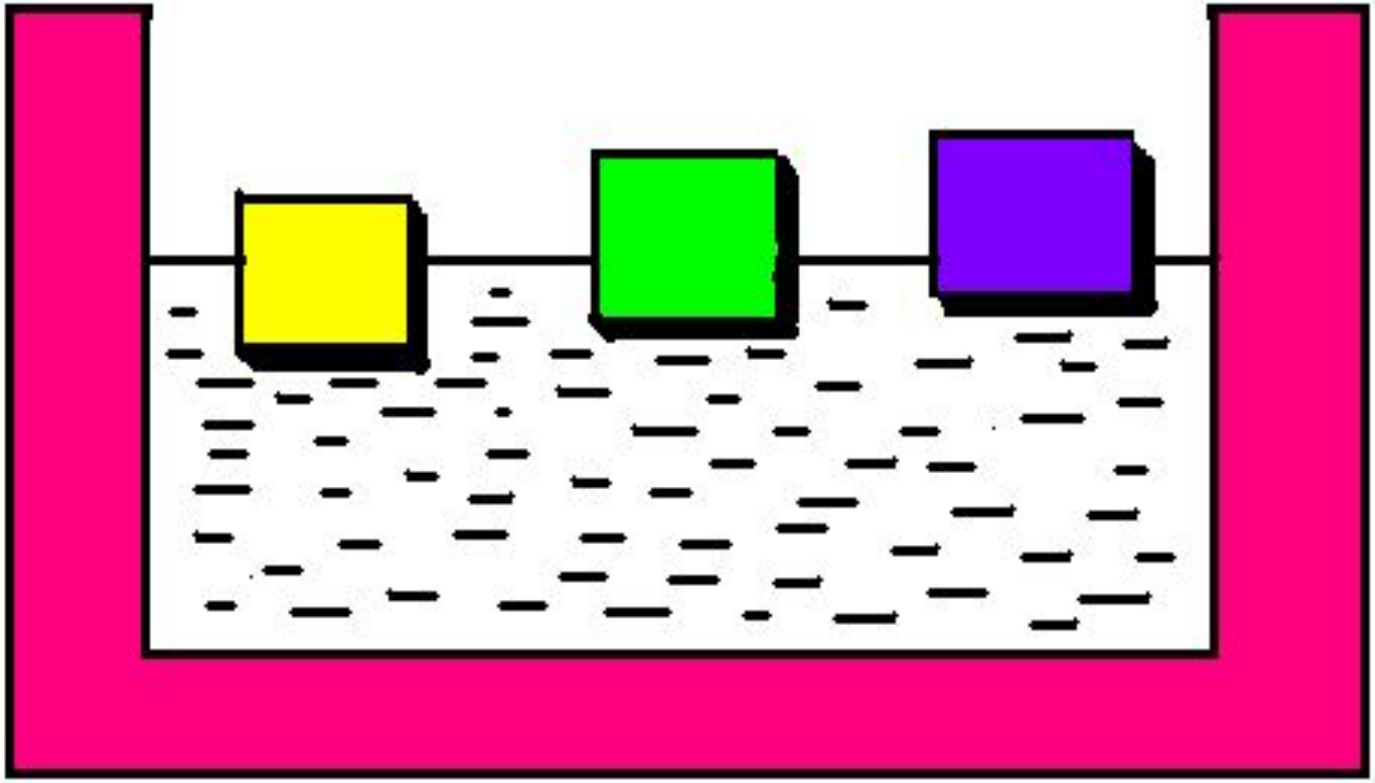

варианты ответов:

1

2

3

В жидкости плавают три кубика: деревянный, пробковый, ледяной. Какой из кубиков деревянный? пробковый? ледяной?

Задание 2

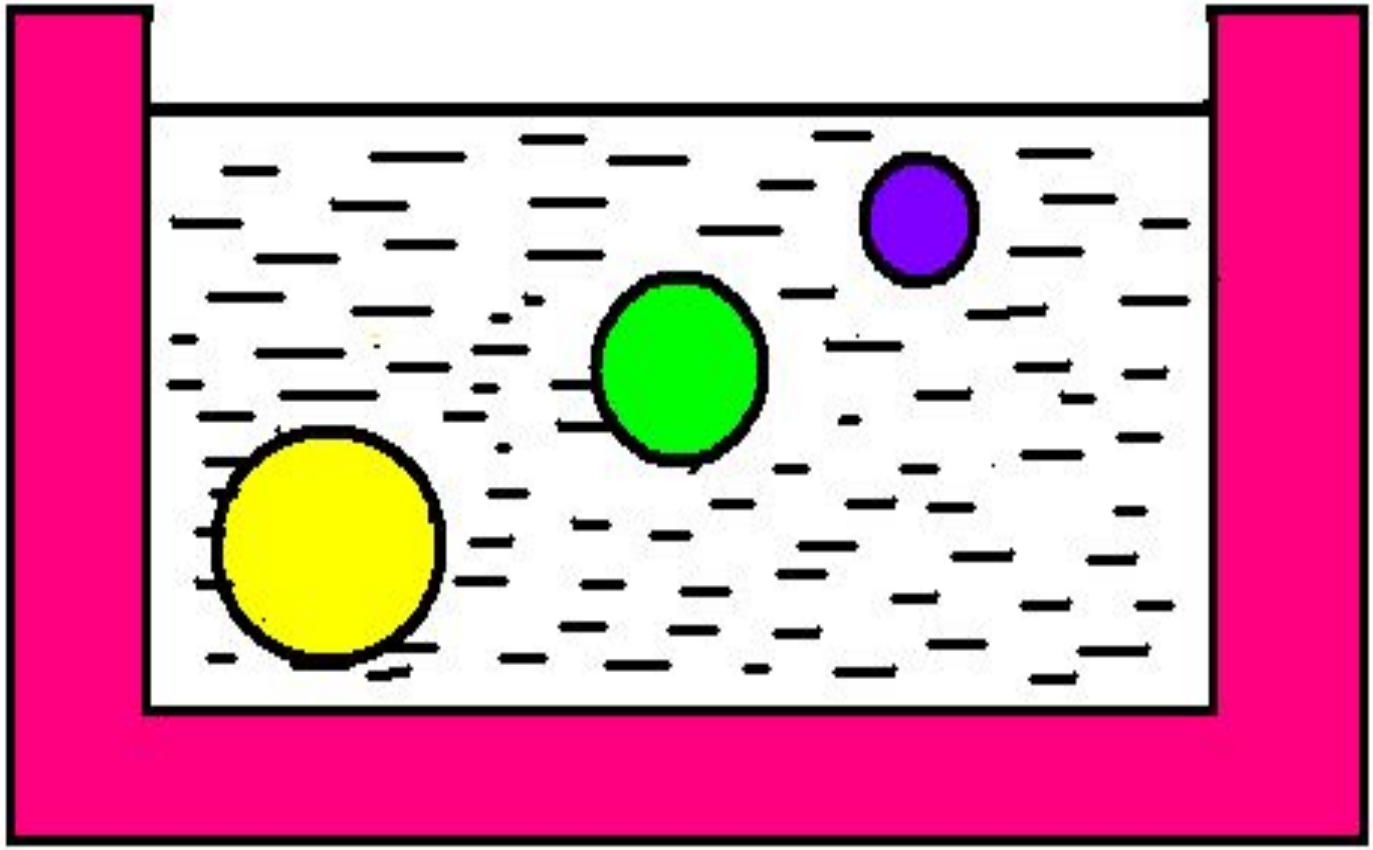

варианты ответов:

1

2

3

На какое тело из этих тел действует большая выталкивающая сила?

Задание 3

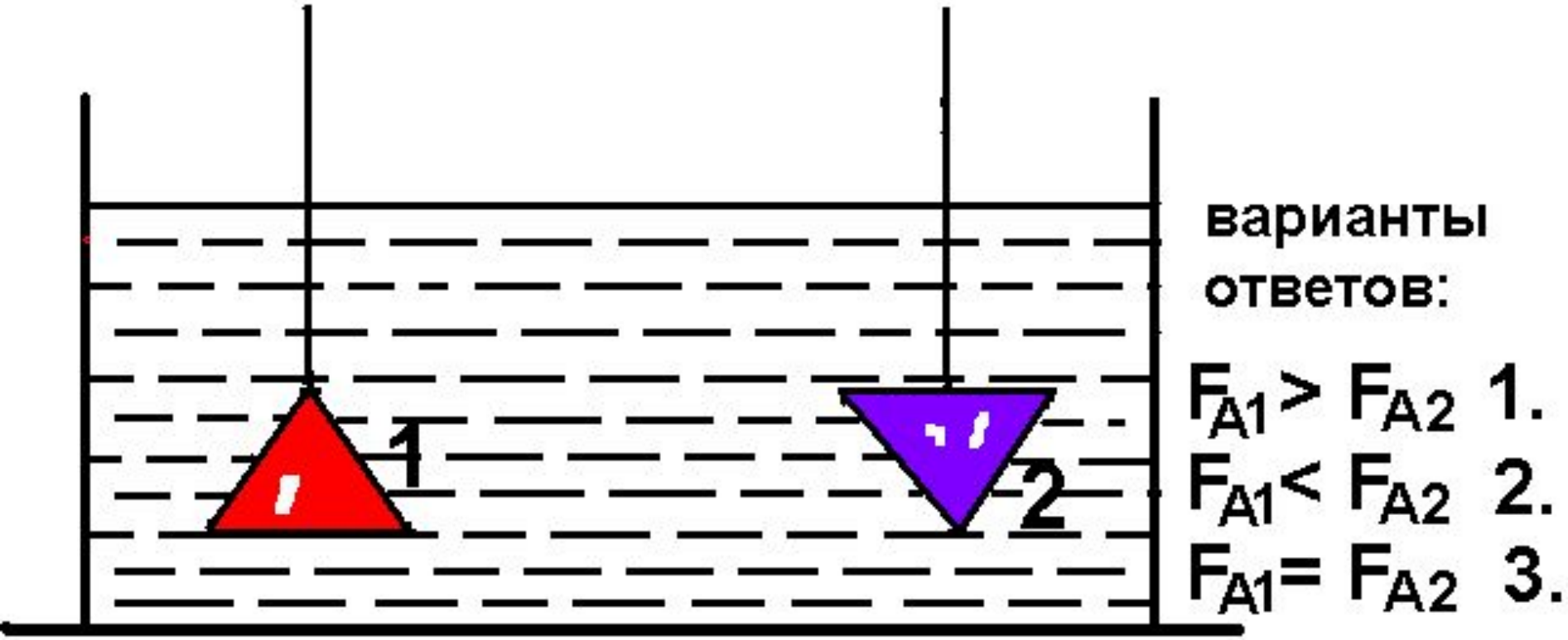

В жидкость опущены два тела, одинаковые по форме и равные по объёму. Равны ли архимедовы силы, действующие на эти тела?

Задание 4

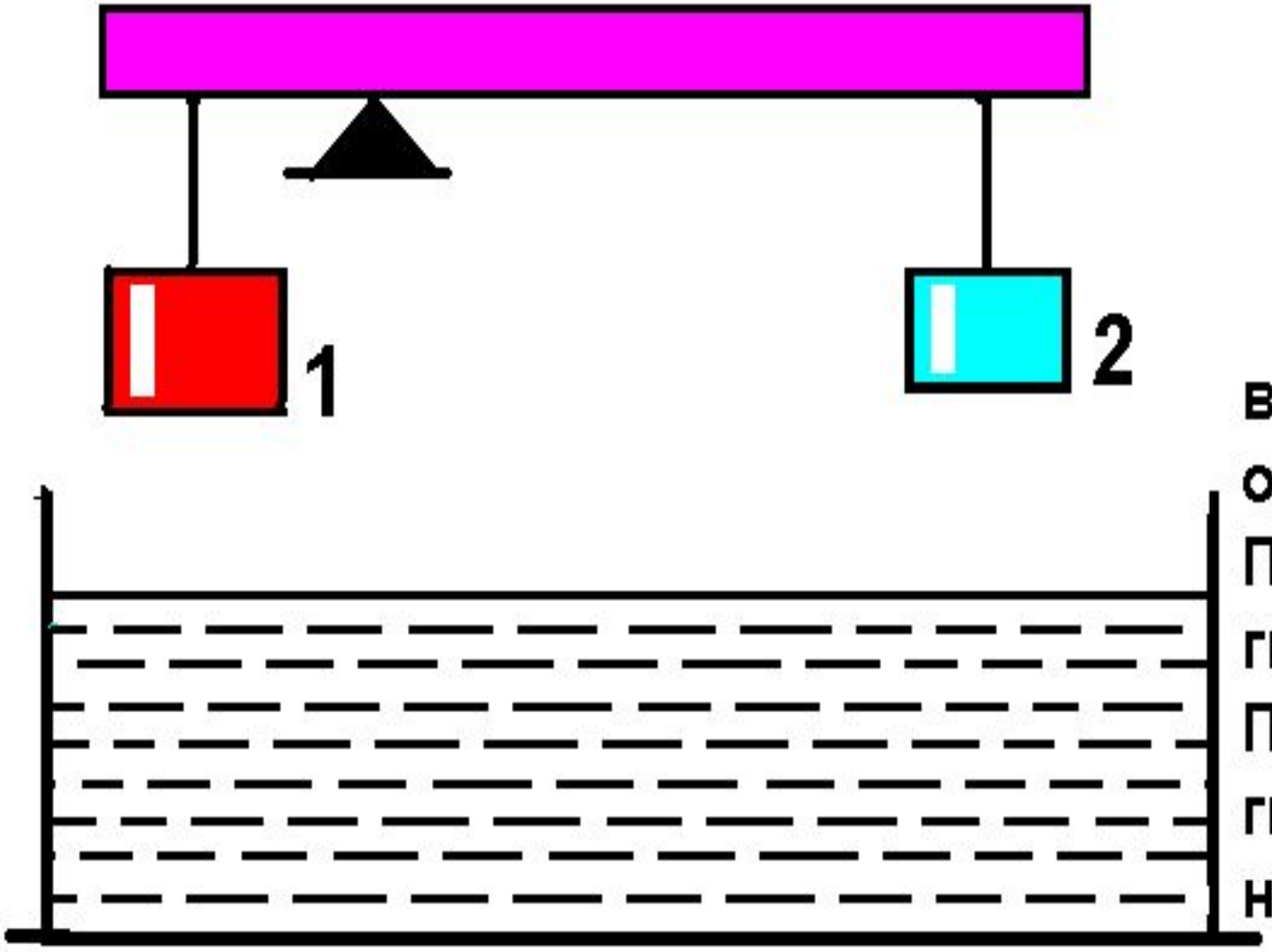

варианты ответов:

Перетянет гиря 1. - 1

Перетянет гиря 2. - 2

не нарушится - 3

Нарушится ли равновесие рычага, если тела опустить в воду?

Задание 5

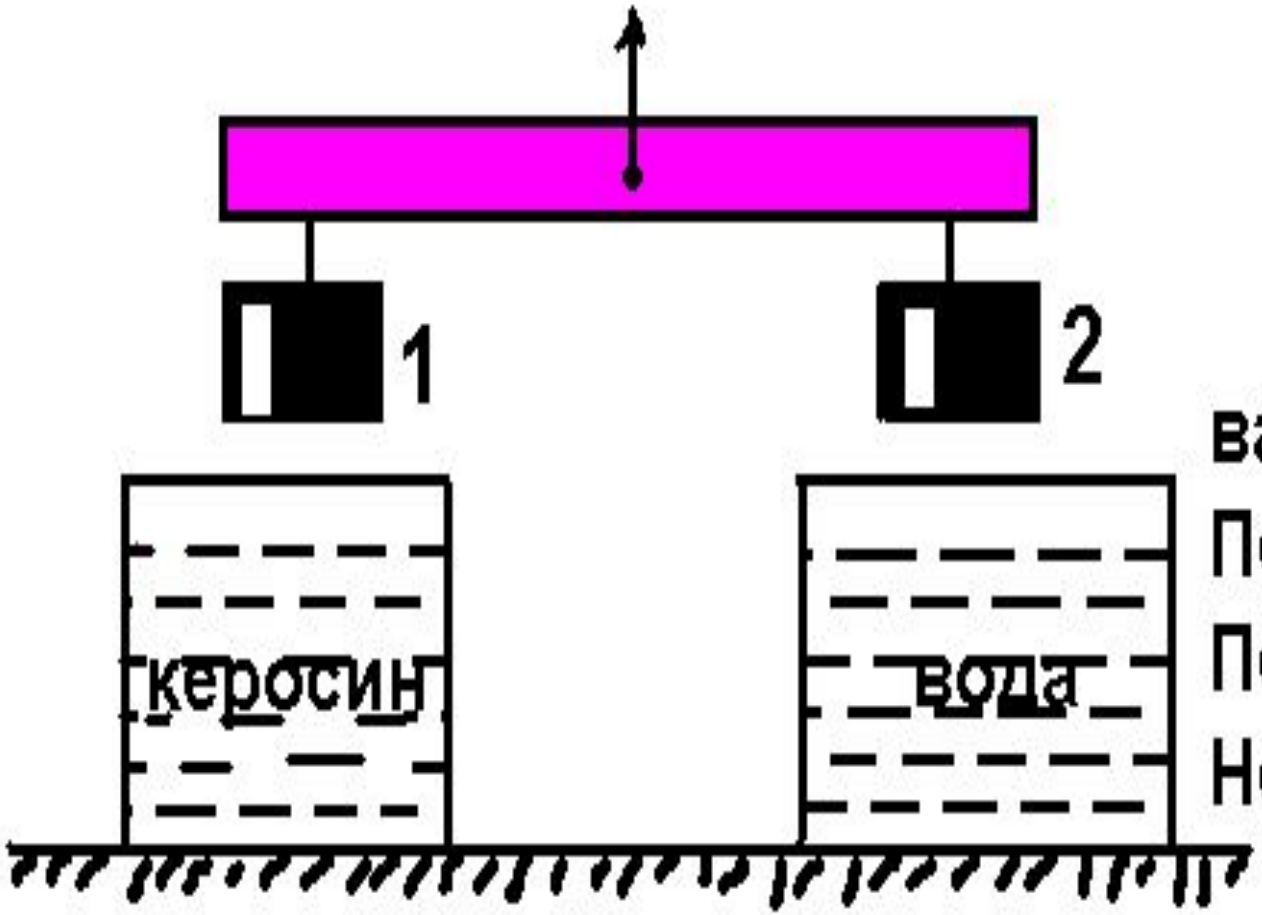

варианты ответов:

Перетянет гиря 1. 1

Перетянет гиря 2. 2

Не нарушится 3

Нарушится ли равновесие весов, если одинаковые гири погрузить в указанную жидкость?

Задание 6

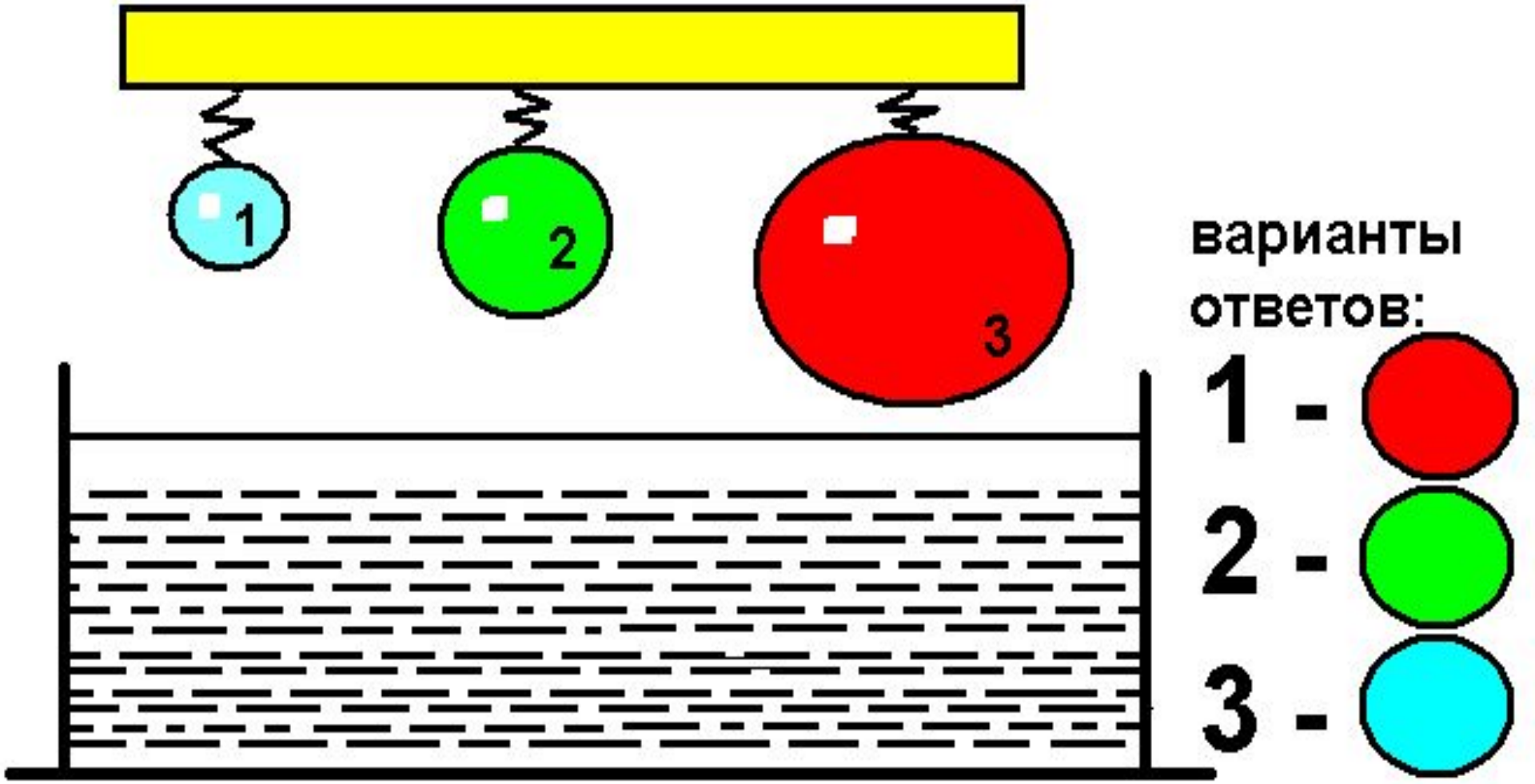

Какая пружина сократится больше, если шарики ($m_1=m_2=m_3$) погрузятся в воду?

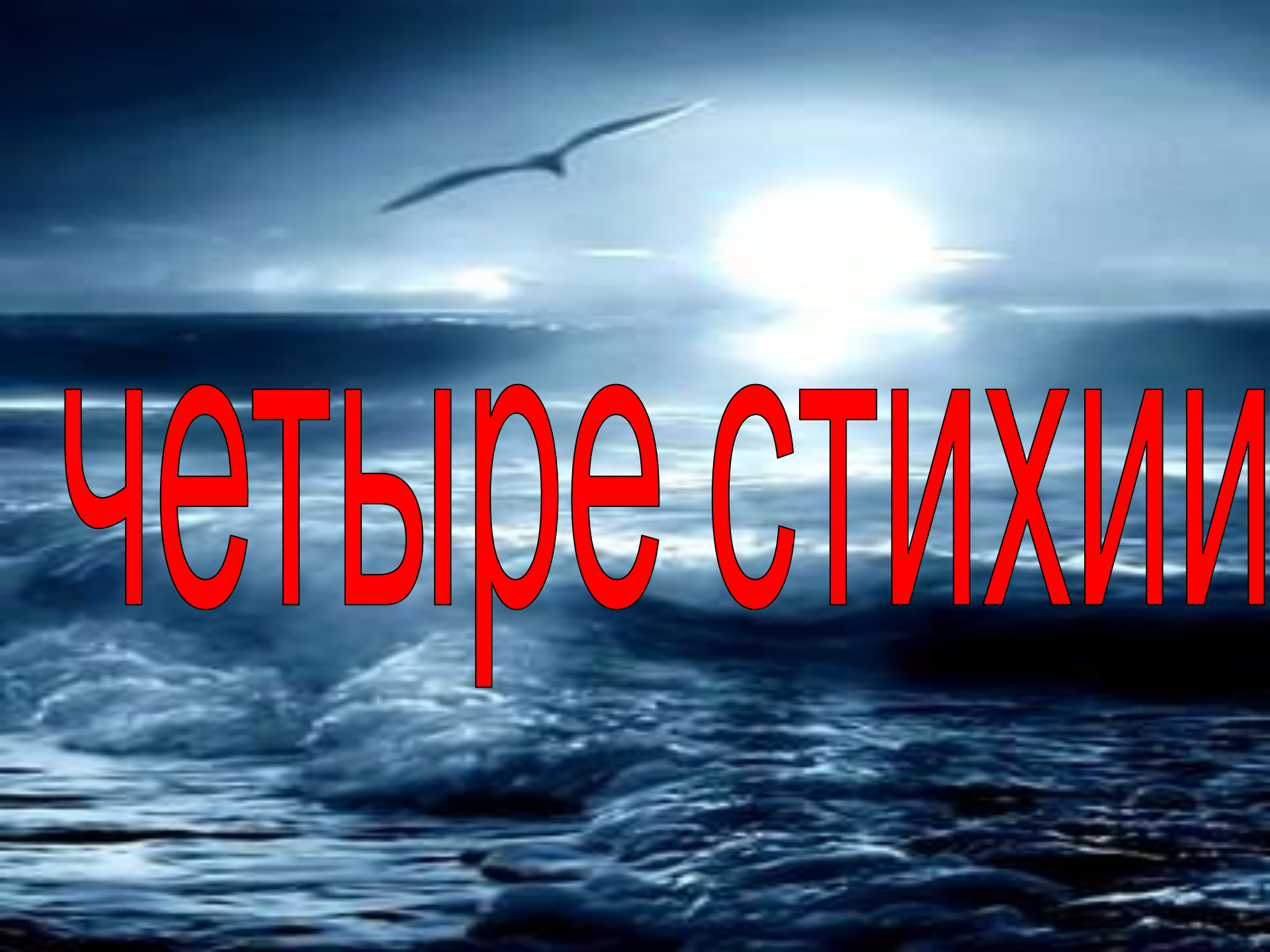
четыре стихии

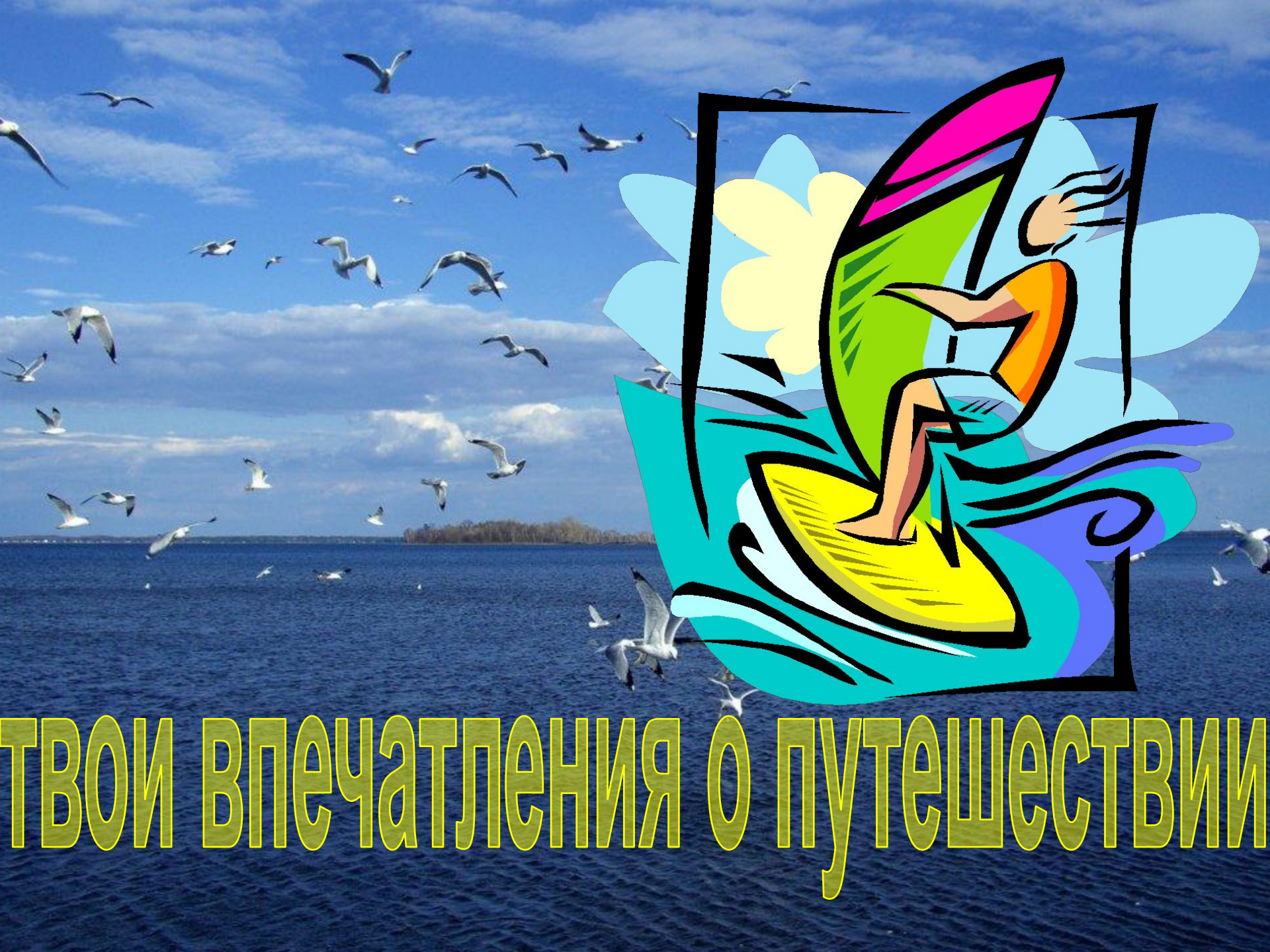

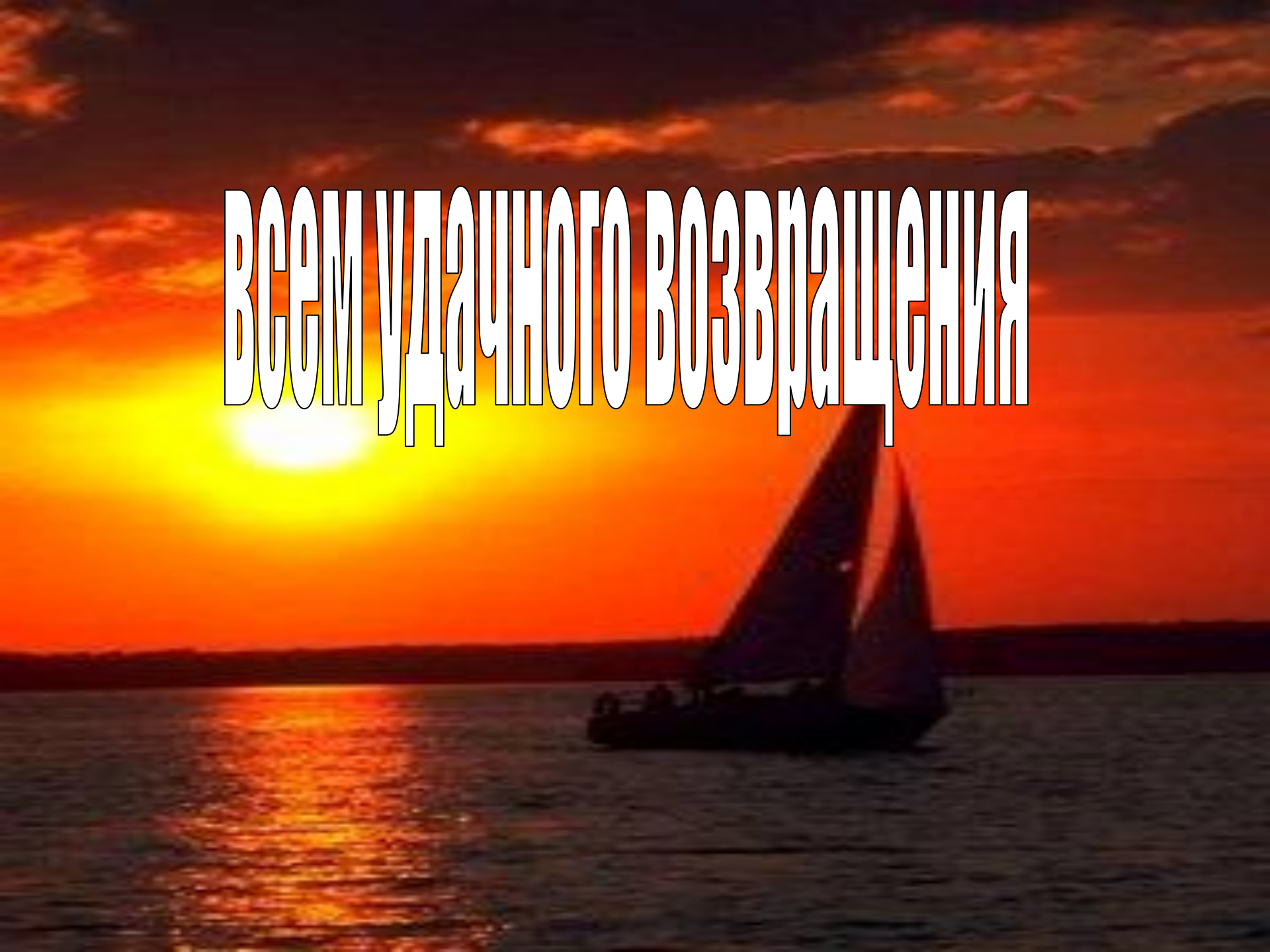

твои впечатления о путешествии

Откройте свои судовые журналы
и сделайте запись
в нём о своем путешествии. Что вам
понравилось, что нет.
Ваши пожелания о тех трудностях
с которыми вы встретились на своем
пути

всем удачного возвращения